Дошколёнок. Занятие № 12.

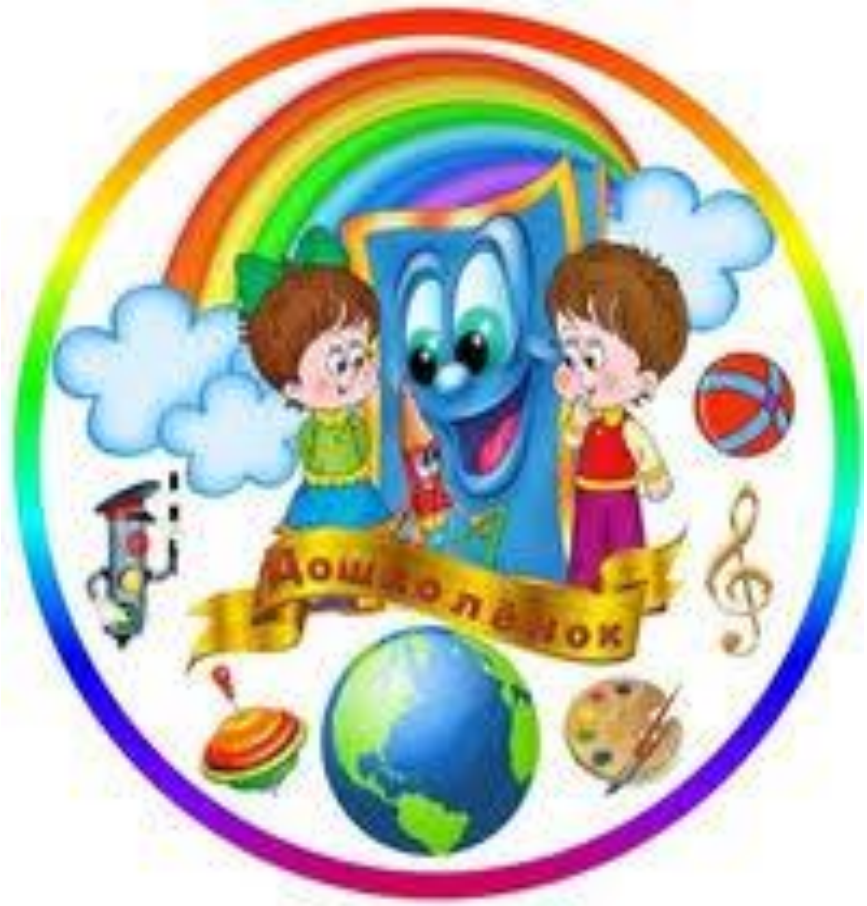

Число 7

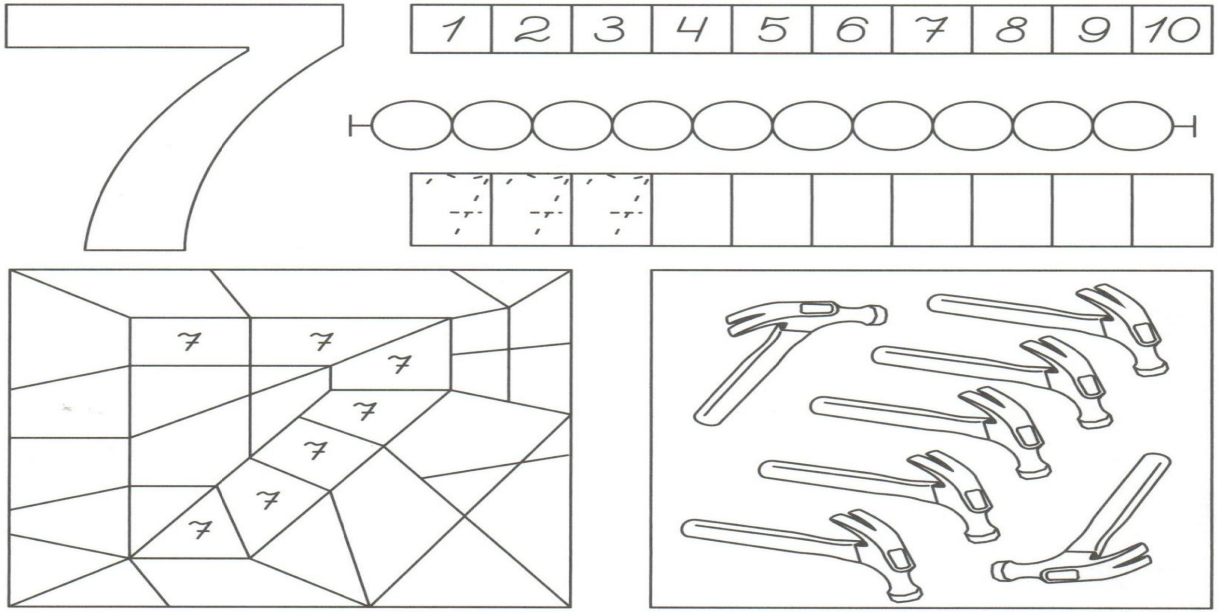

Зачеркни овал, где инструментов не семь.

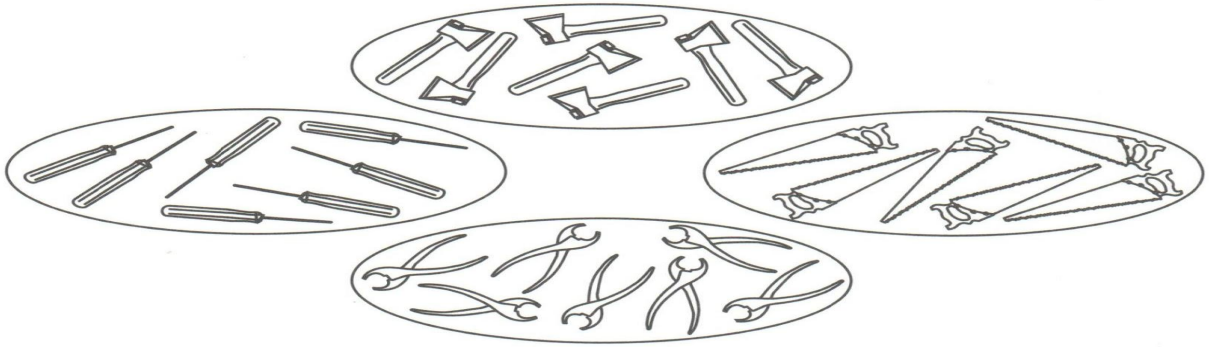

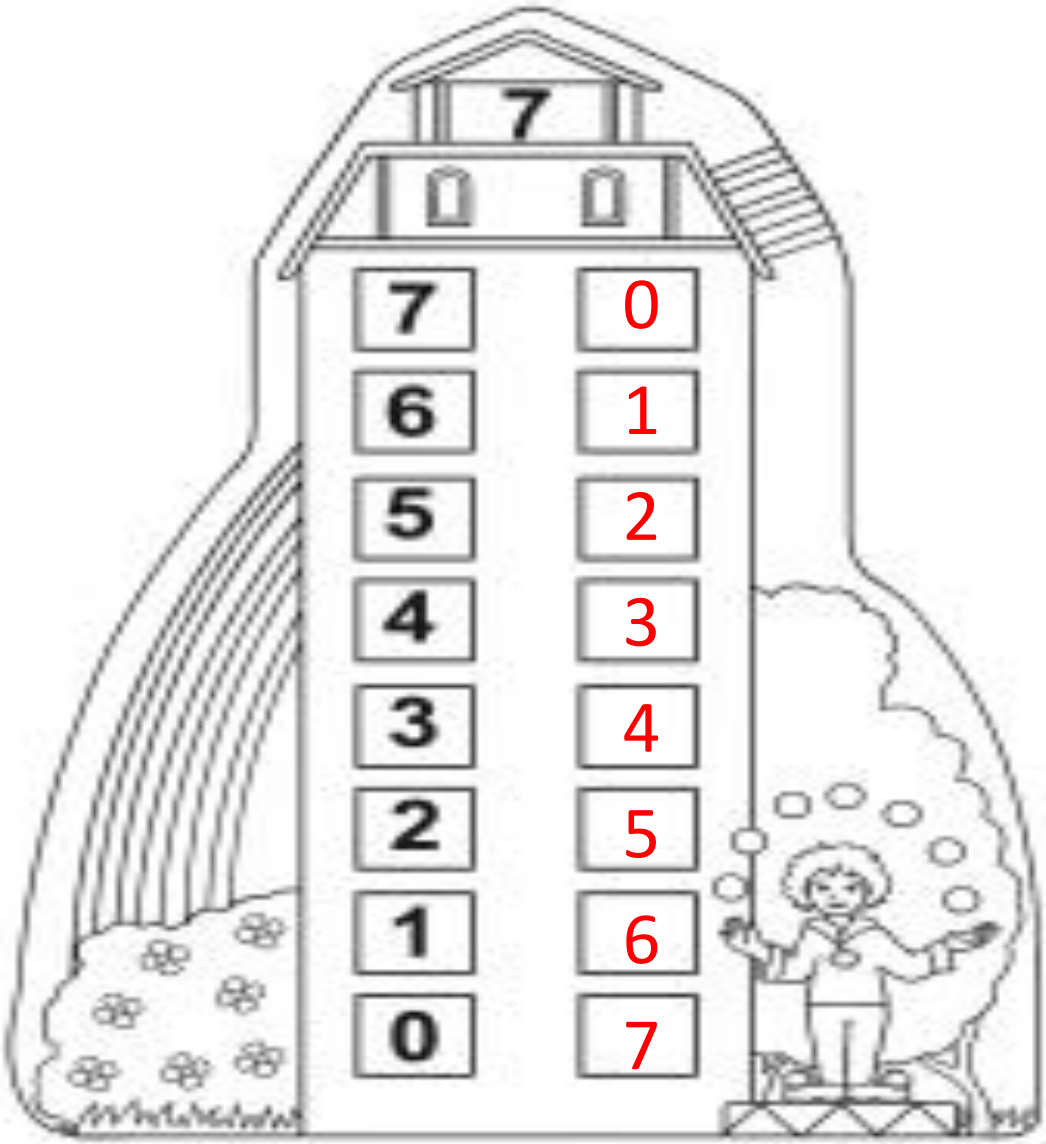
7
7
6
5
4
3
2
1
0
0
1
2
3
4
5
6
7

Логические задачи

Шесть ног, две головы, один хвост. Кто это?

Во дворе поровну жёлтых и красных скамеек. Жёлтых – 3.Сколько всего скамеек?

Сколько ушей у трёх мышей?

У одного человека было 6 сыновей , и у каждого есть родная сестра. Сколько детей у этого человека?

В люстре было 5 лампочек. Через некоторое время 3 лампочки перегорели. Сколько лампочек придётся заменить?

Танграм

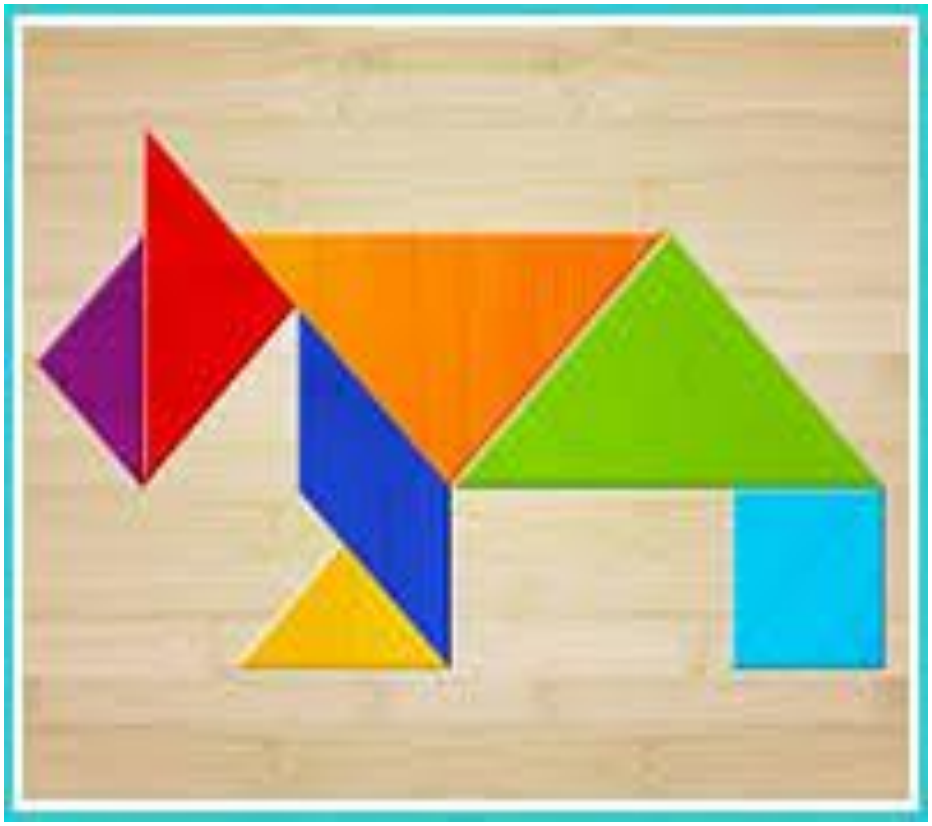

Заворчал живой замок,
Лёг у двери поперёк.
Две медали на груди.
Лучше в дом не заходи!

Отгадываем ребусы

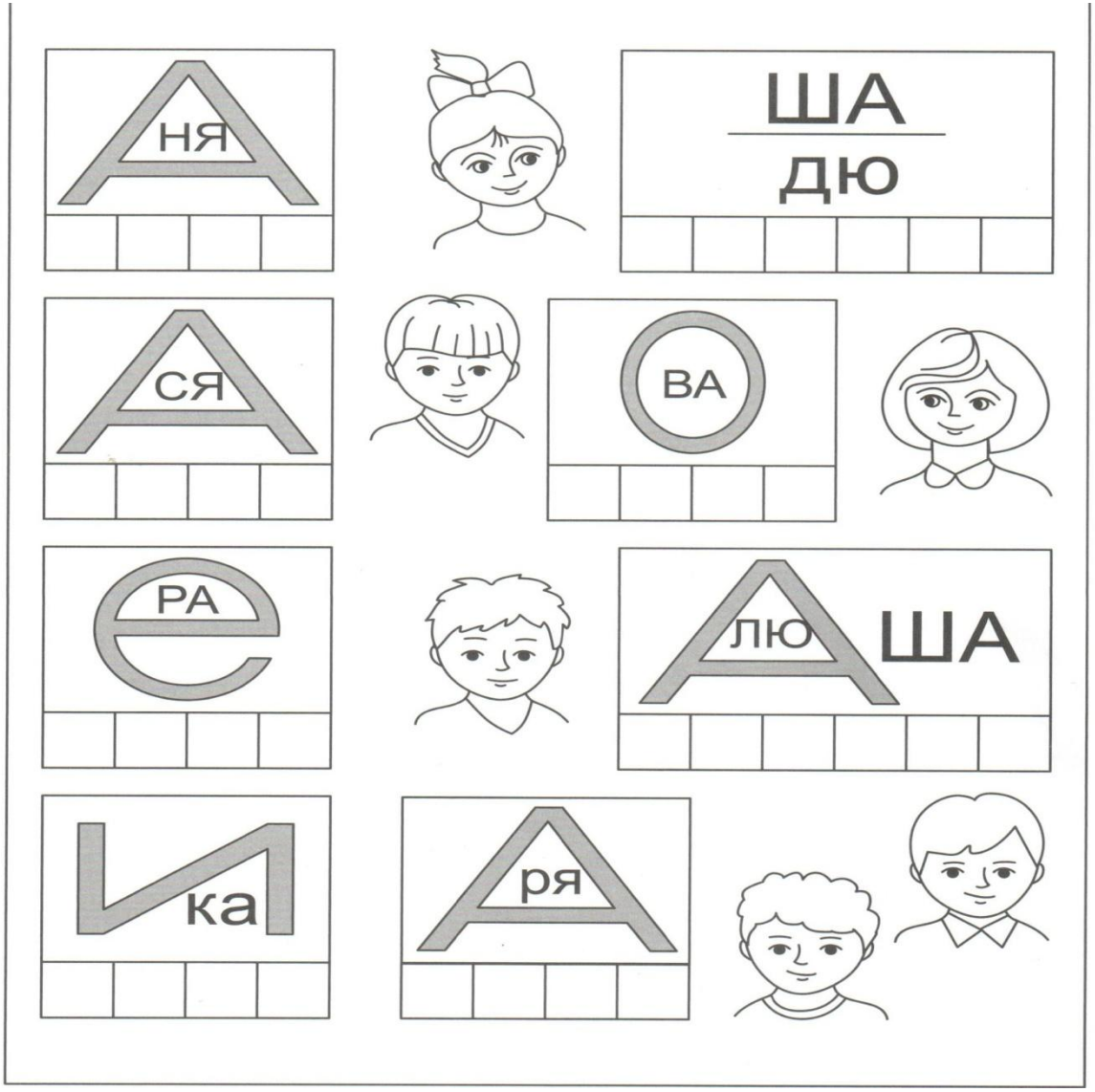

Буква В

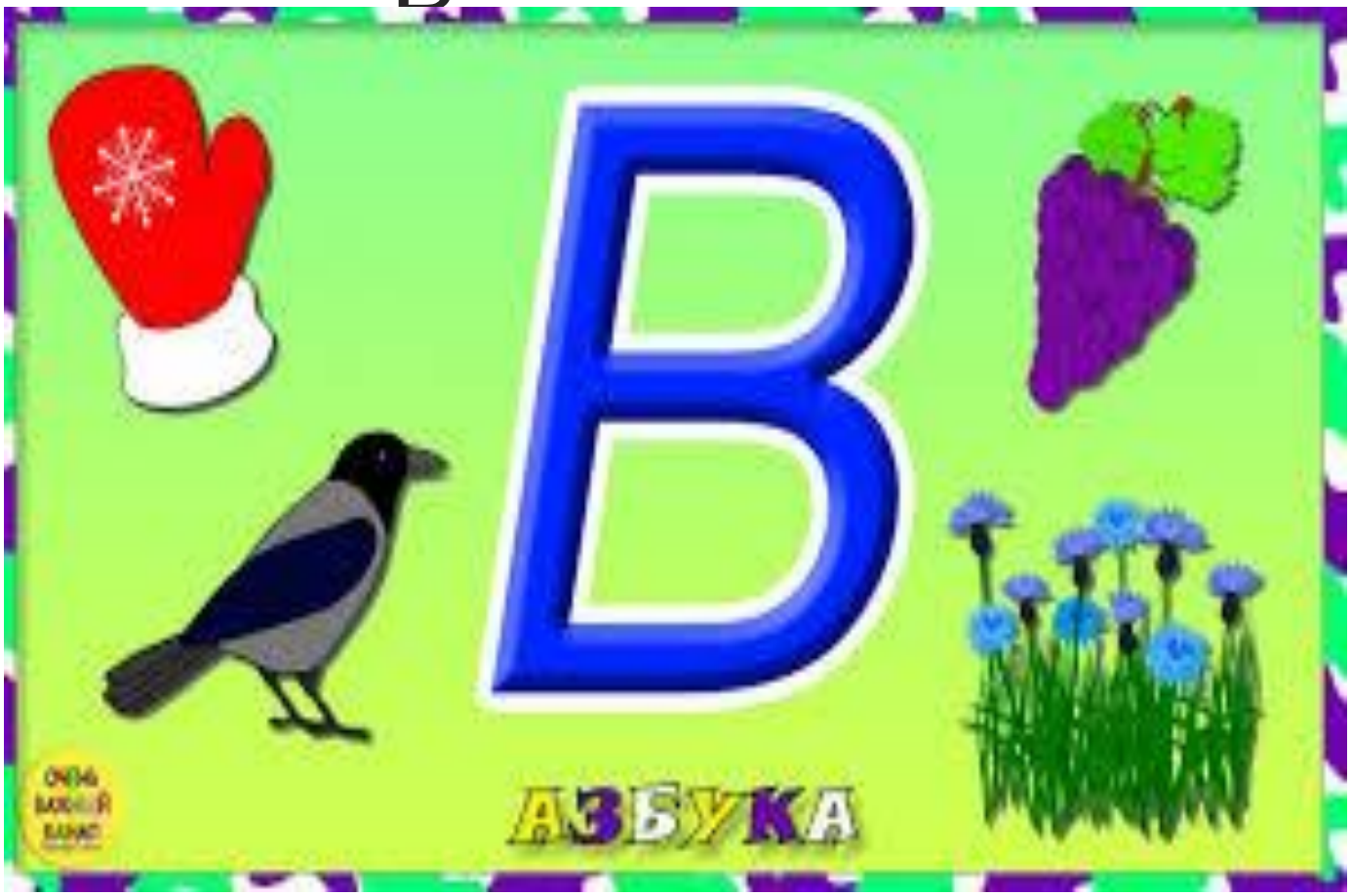