# УСТНЫЙ СЧЁТ

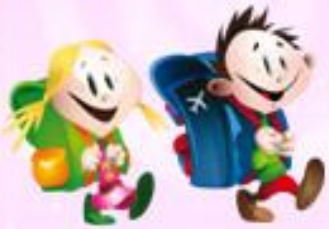

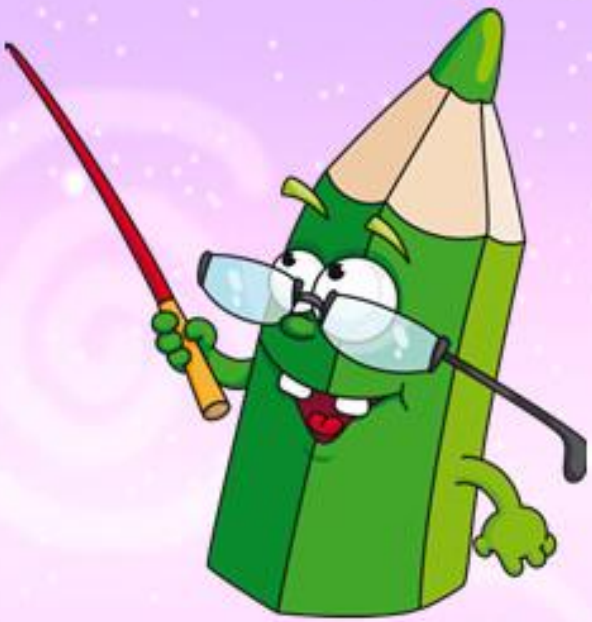

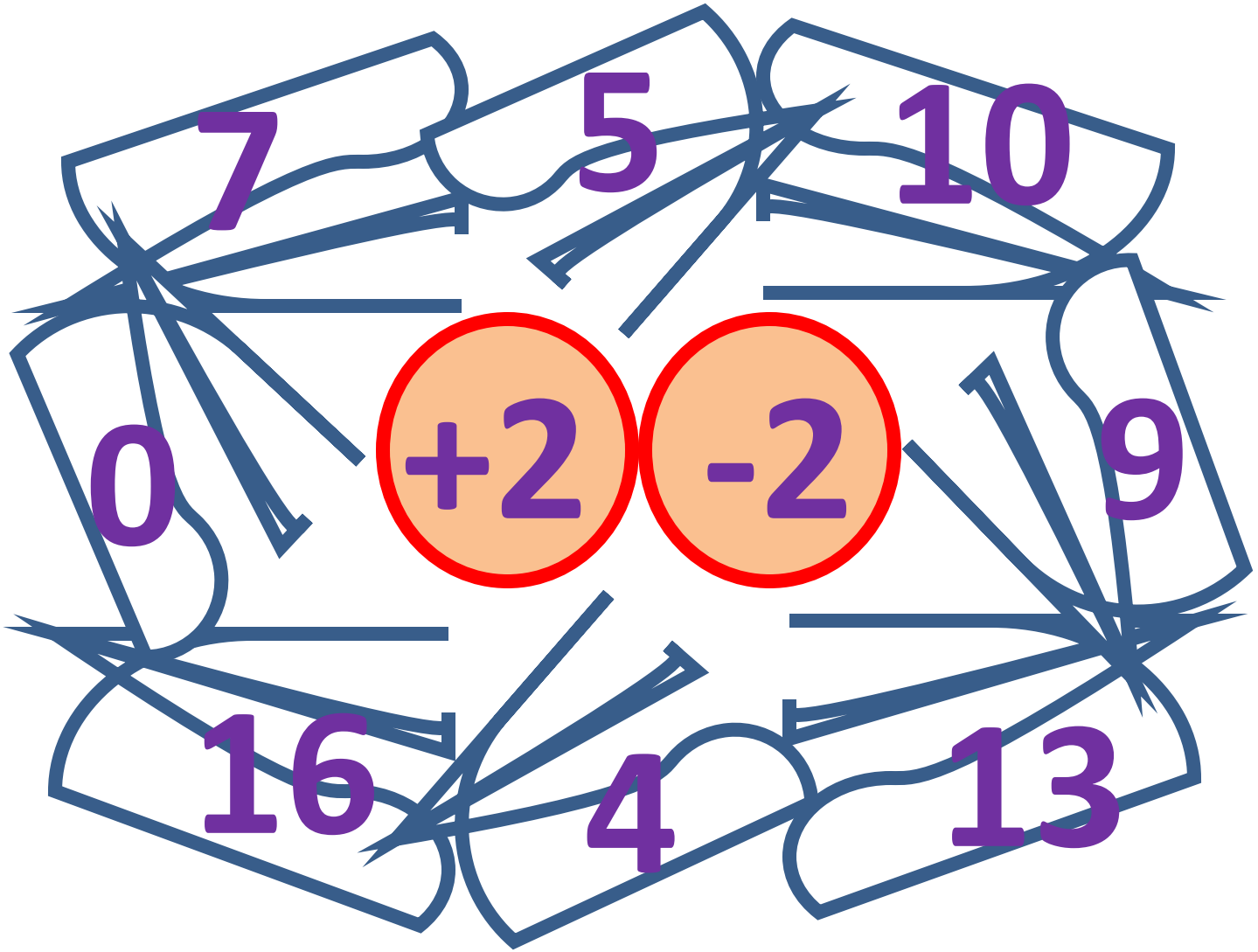
7
5
10
0
+2
-2
9
16
4
13

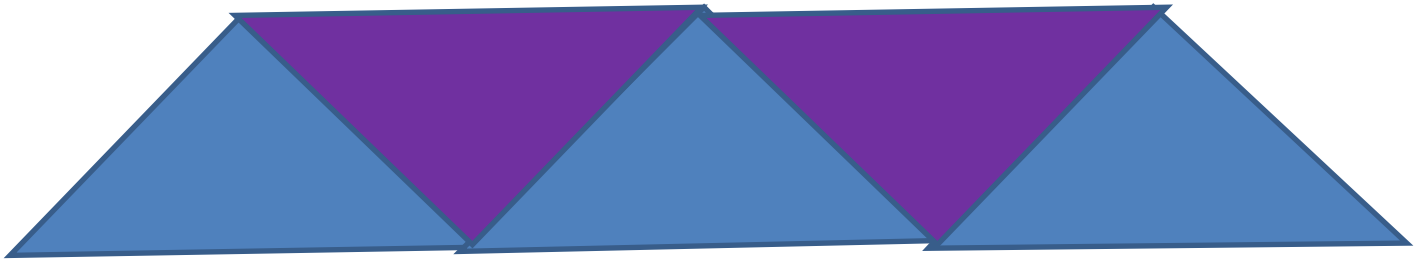

**Сколько треугольников?**

5

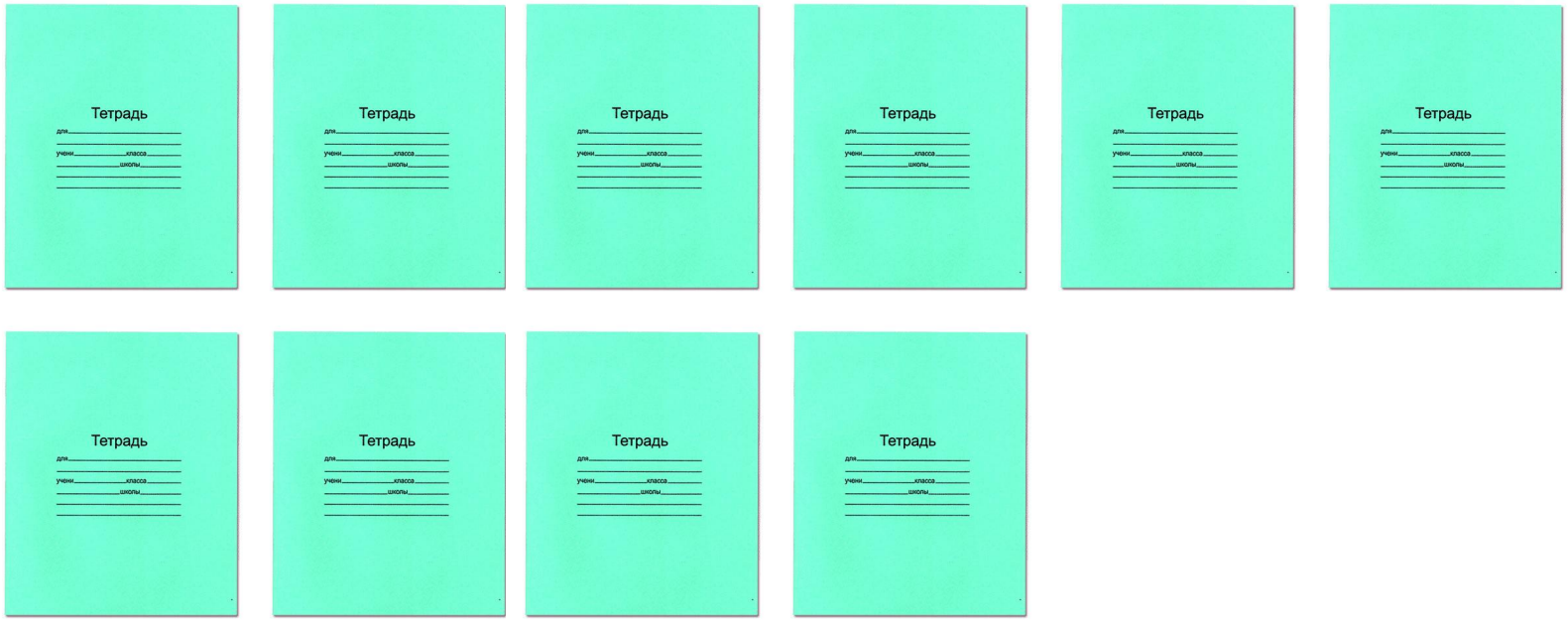

**В начале года у Юли было 10 чистых тетрадей, а к концу года их стало на 2 меньше. Сколько чистых тетрадей осталось у Юли?**

**10 – 2 = 8**

**У Вити 3 мелка, а у Саши 4 мелка. Уместятся ли все эти мелки в одной коробке, если в неё входит 6 мелков?**

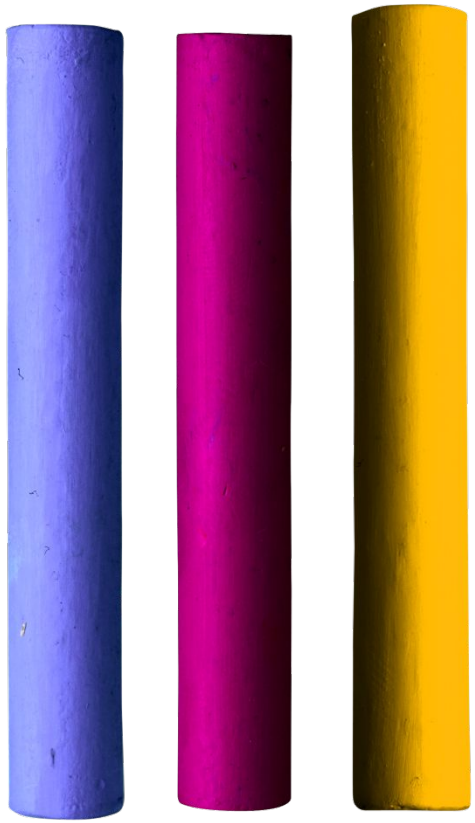

**не т**

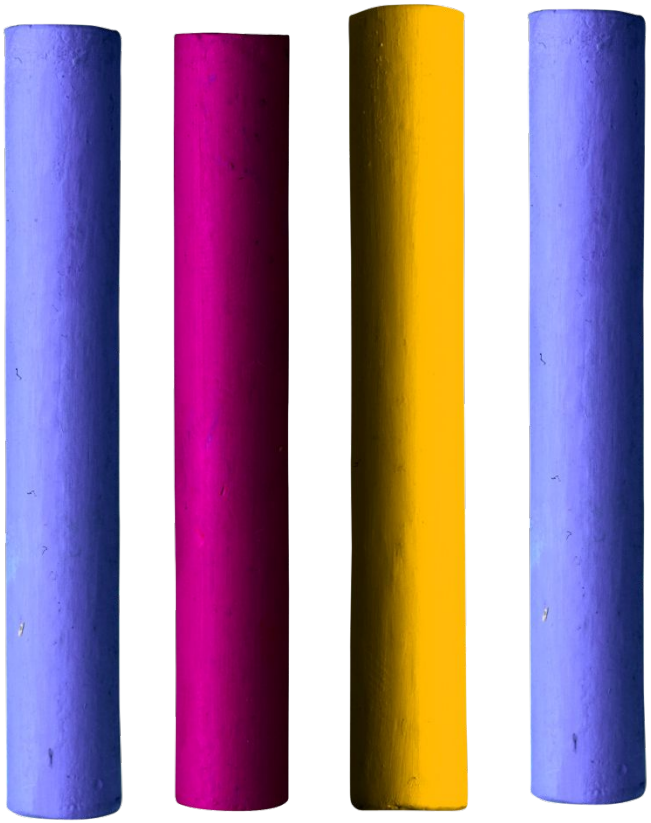

# СТРАНИЧКИ ДЛЯ ЛЮБОЗНАТЕЛЬНЫХ

1.

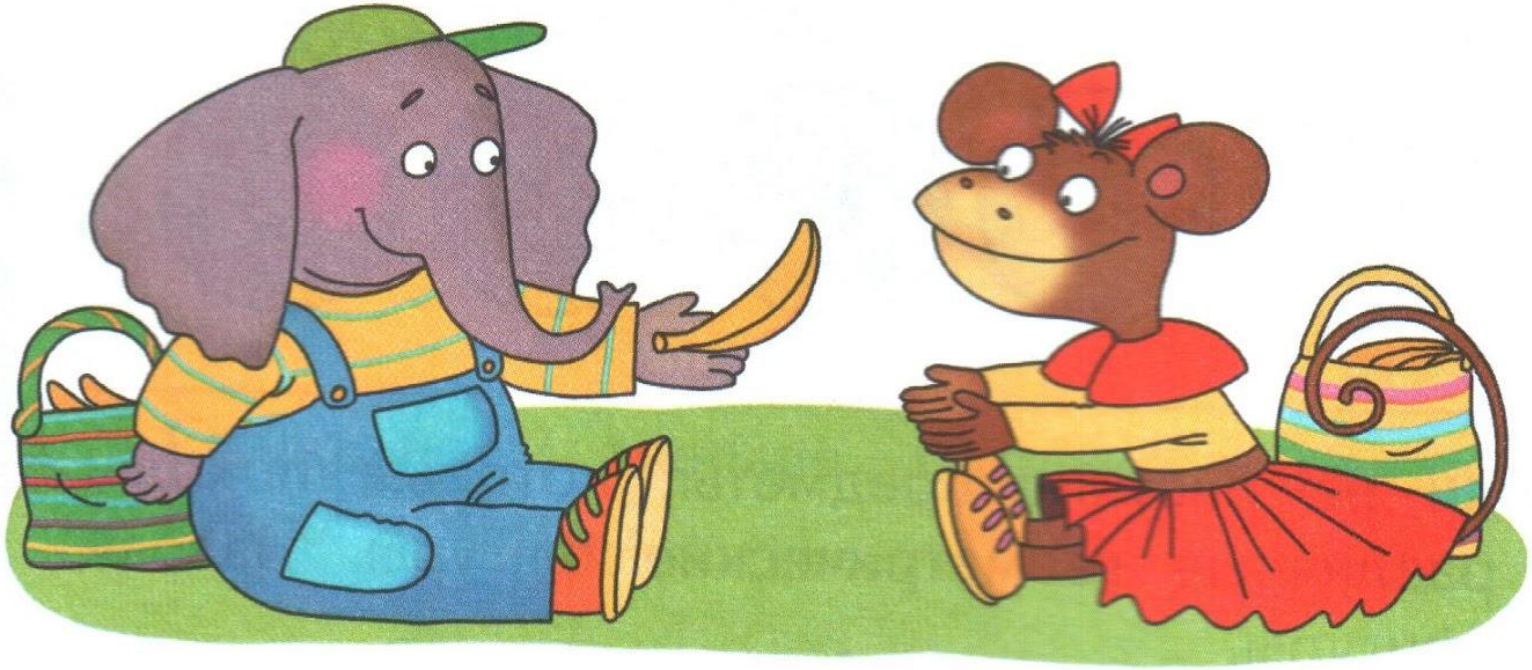

1) У Слонёнка было 6 бананов, а у Обезьянки — 5. Слонёнок отдал 1 банан Обезьянке. Стало ли у Обезьянки и Слонёнка бананов поровну?

2. На верхней полке 7 книг, а на нижней — 3 книги. Сколько книг надо переставить с верхней полки на нижнюю, чтобы на этих двух полках книг стало поровну?

3.

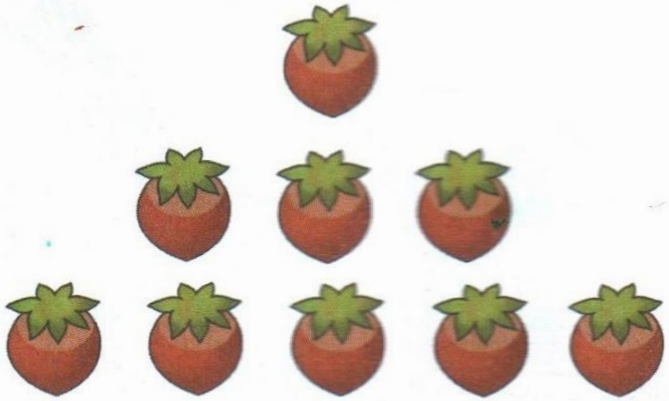

Белочка раскладывала собранные орехи так:

Сколько орехов Белочка положит в четвёртый ряд?

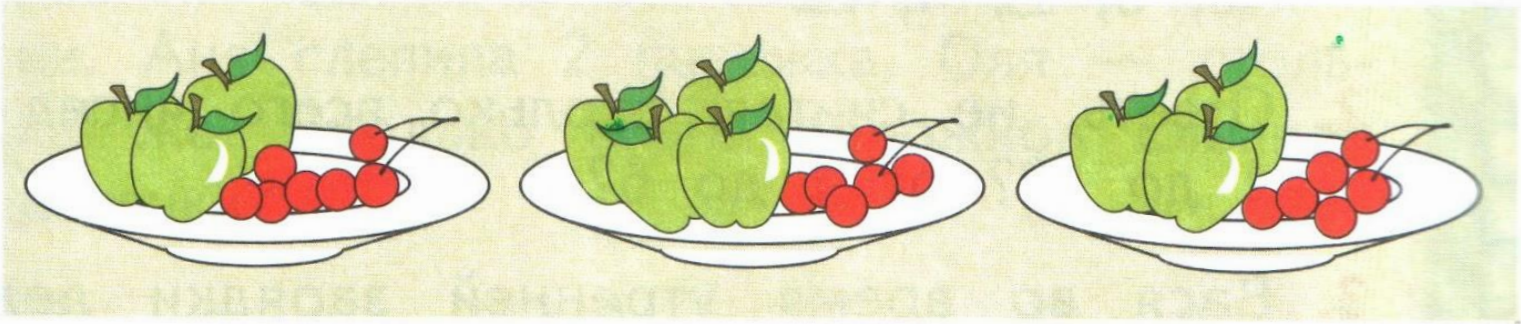

Рассмотри рисунок.
Какого цвета должна быть каждая тарелка, если на белой и красной тарелках по 3 яблока, а на красной и жёлтой — по 6 вишен.

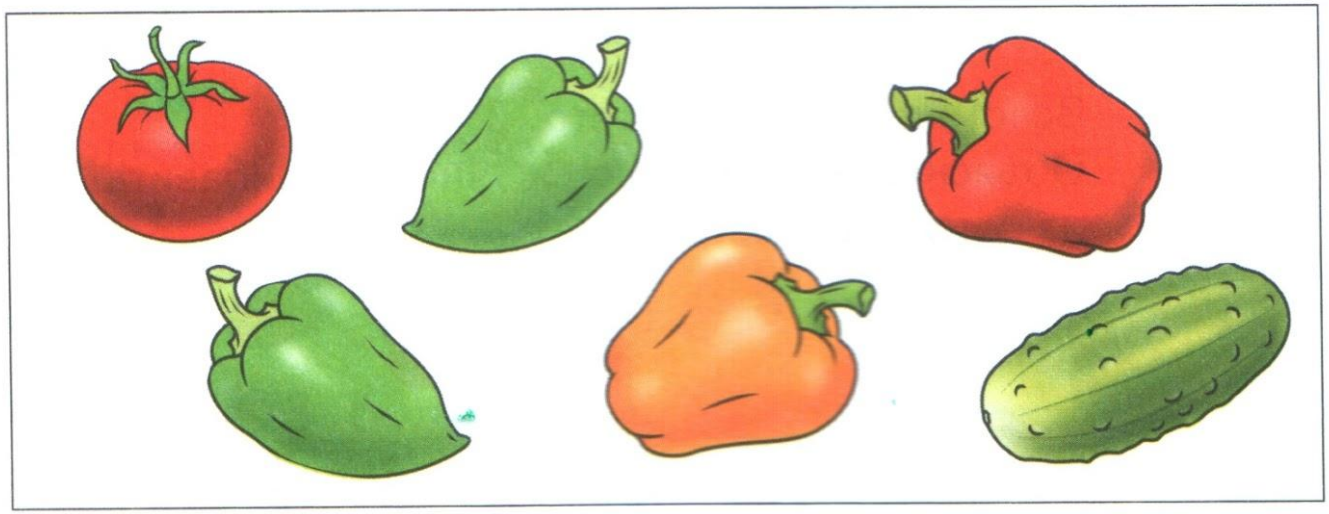

Есть ли утверждения, верные для этого рисунка?

1) Все перцы зелёного цвета.
2) Если овощ красного цвета, то это помидор.
3) Если овощ зелёного цвета, то это огурец.

Закончи высказывание, верное для данного рисунка.

Если овощ жёлтого цвета, то это ... .

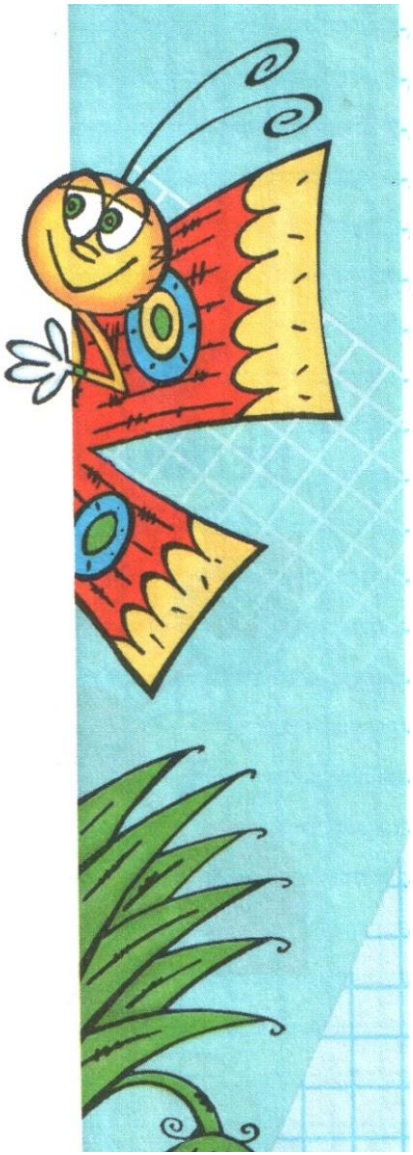

**5.**

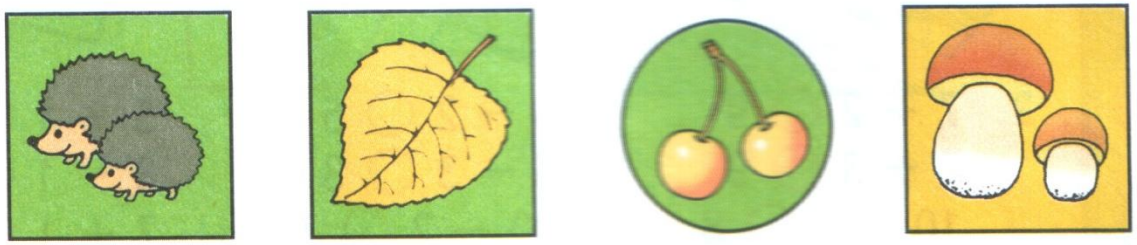

Какая картинка лишняя? Дай разные ответы.

**6.** (Устно.) На двух полках, верхней и нижней, было 7 книг. С верхней полки переставили на нижнюю 3 книги. Сколько книг стало на этих двух полках?

**7.** Мысленно поменяй местами каждую пару фигур одинаковой формы и скажи, какое слово получилось.

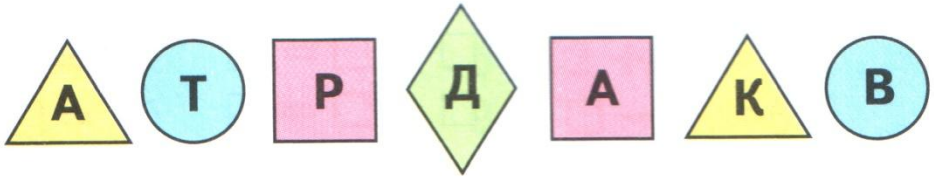


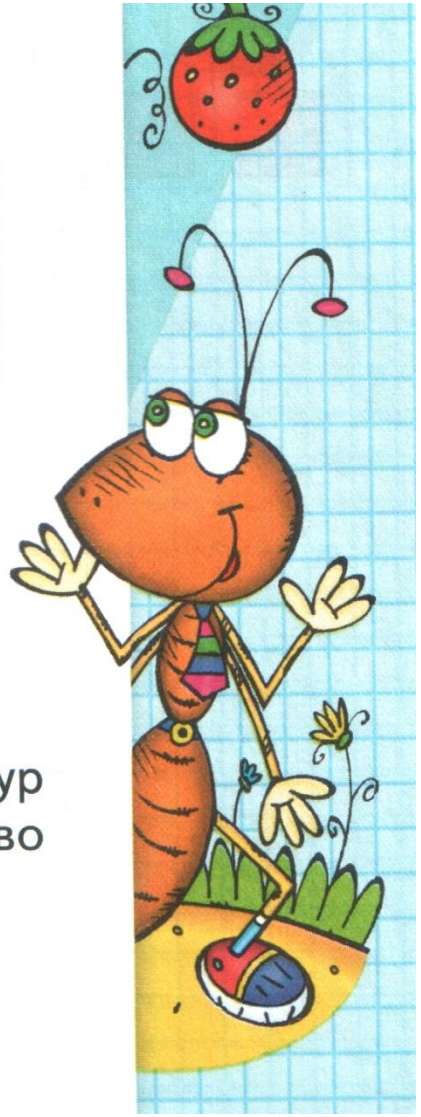

Нарисуй такого петушка в тетради по клеткам. Используй рисунок крестиком, как в вышивке.

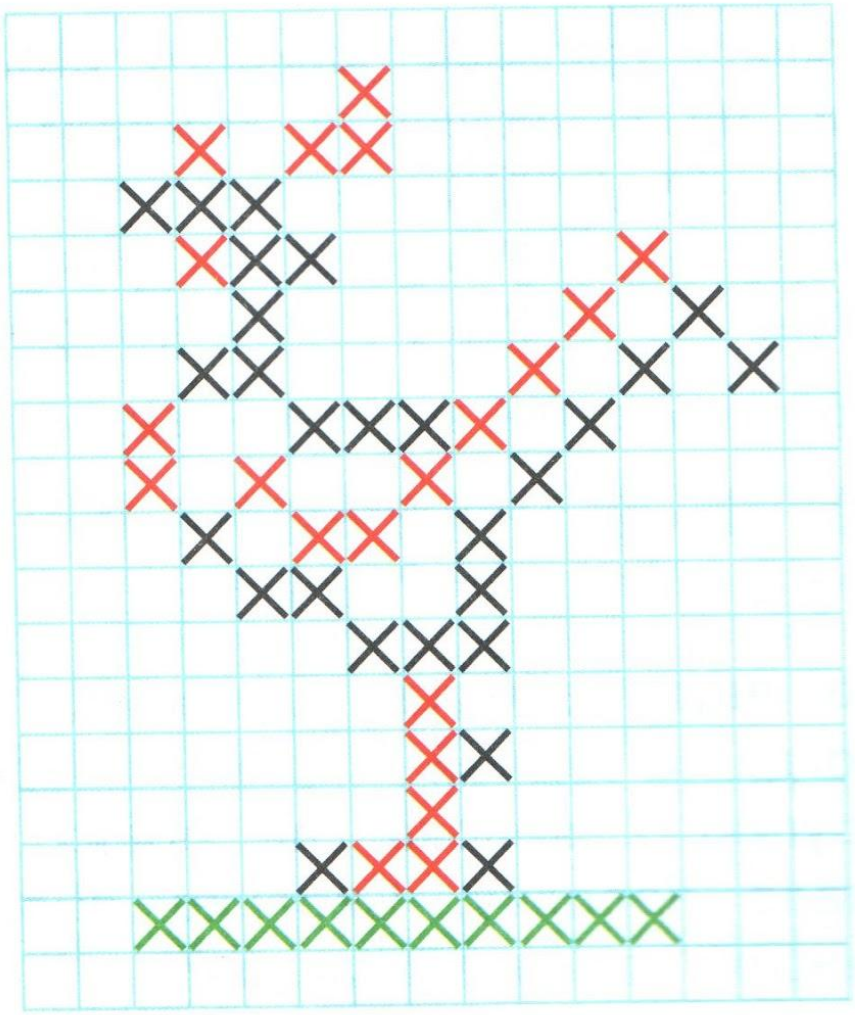

# конец