Страна математики

1 класс

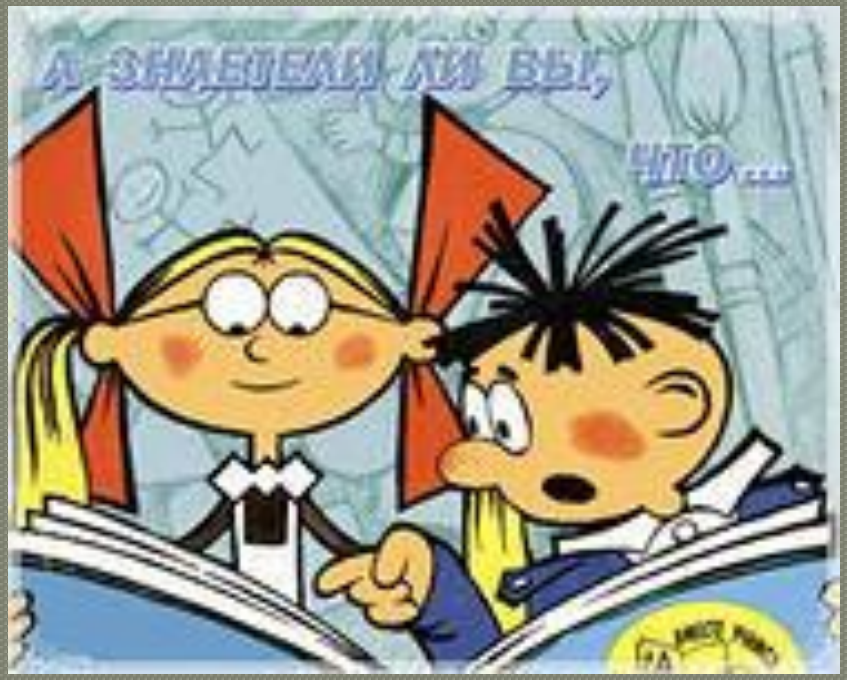

Цифры и числа

1

1 3 9 5 10

Цифры и числа

2, 4, 6 . .

1, 3, 5 . .

Цифры и числа

2, 4, 6, 8, 10

1, 3, 5, 7, 9

Рисуем по клеточкам

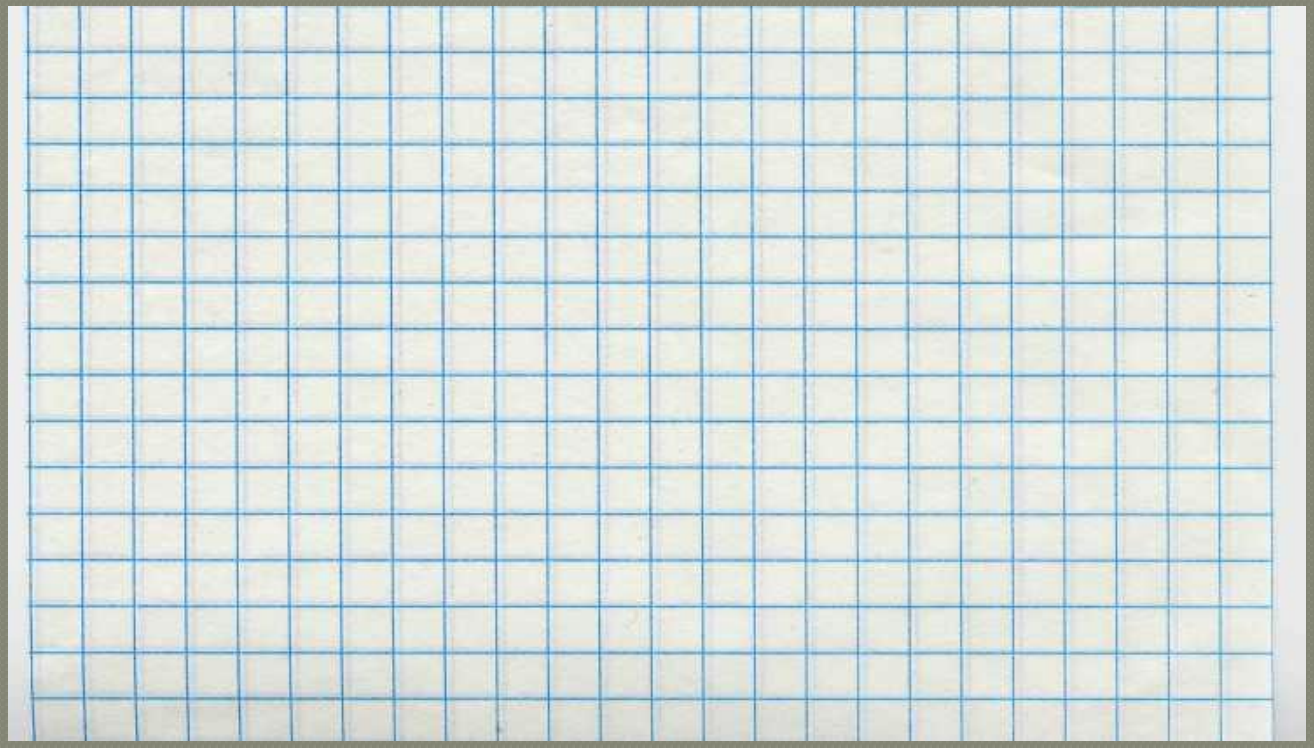

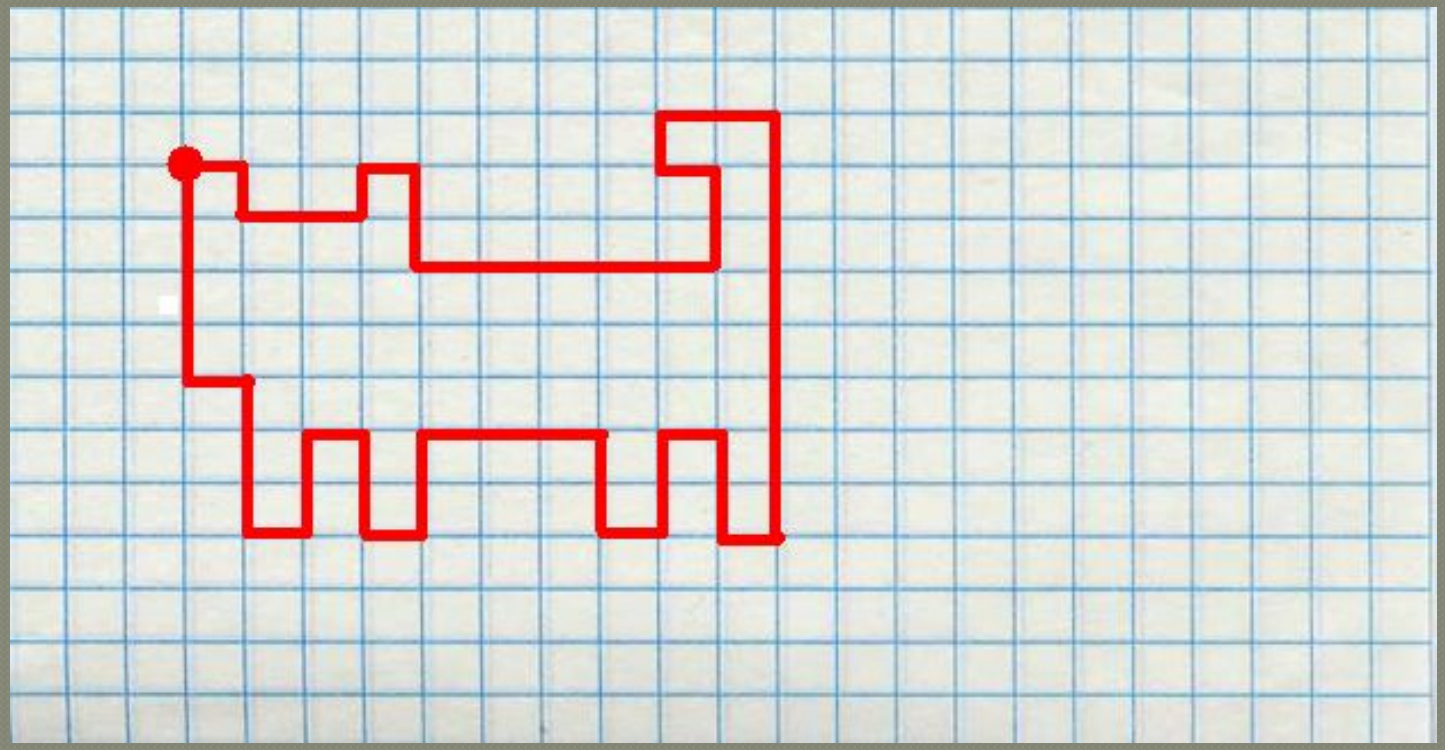

Рисуем по клеточкам

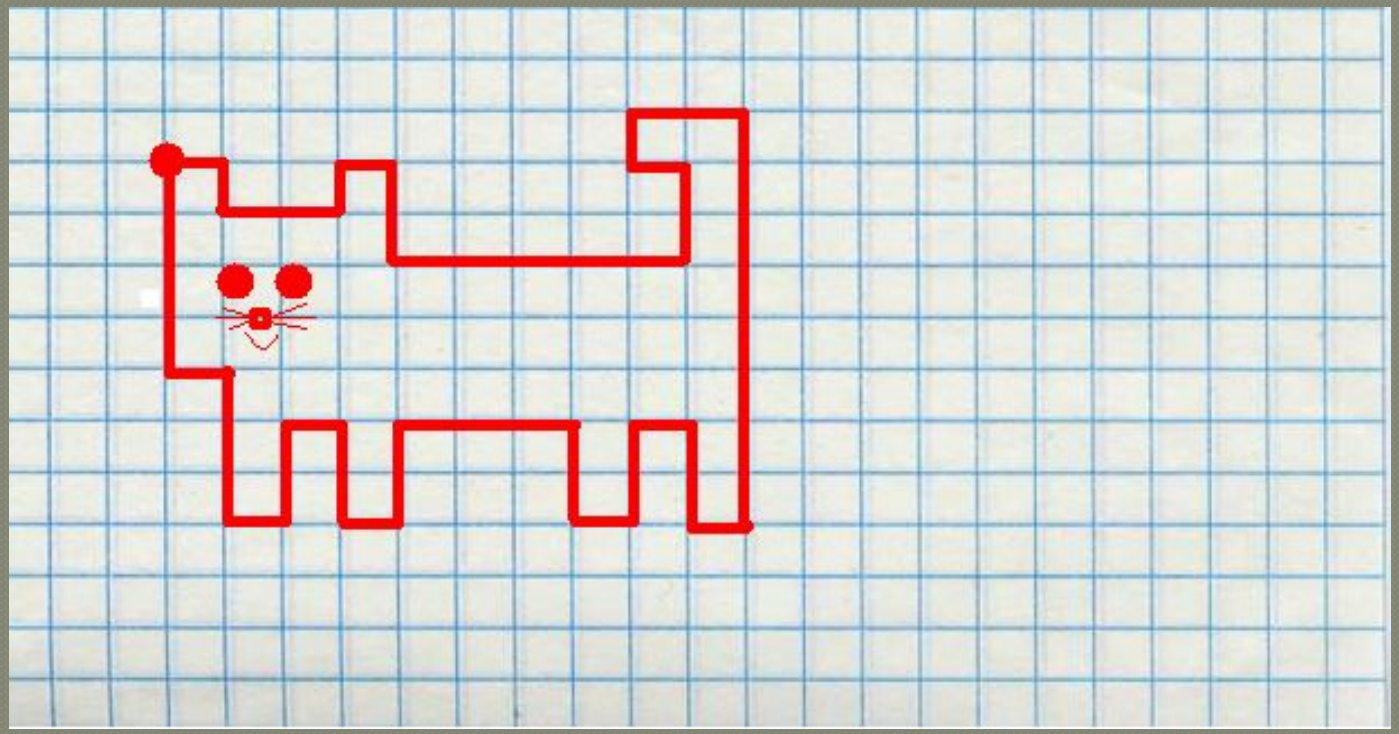

Рисуем по клеточкам

Логические концовки.

1. Если стол выше стула, то стул …
2. Если двое больше одного, то один …
3. Если Саша вышел из дома раньше Сережи, то Сережа…
4. Если река глубже ручейка, то ручеек …
5. Если сестра младше брата, то брат …

Деление на группы

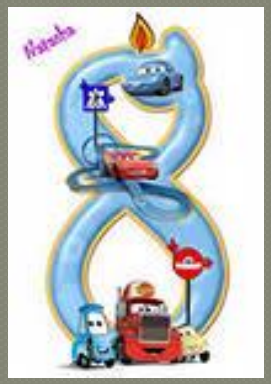
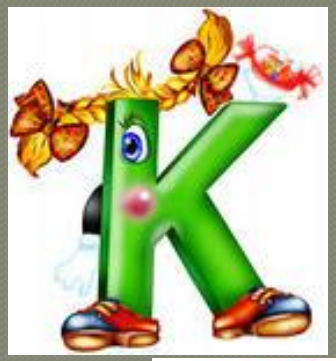
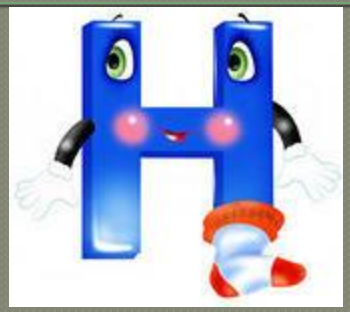
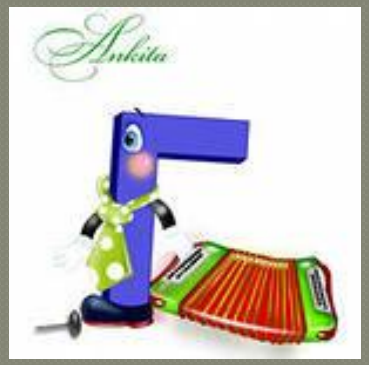
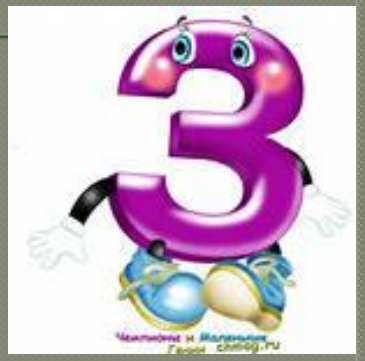
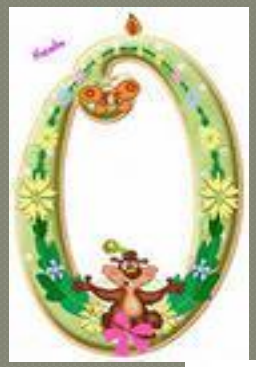
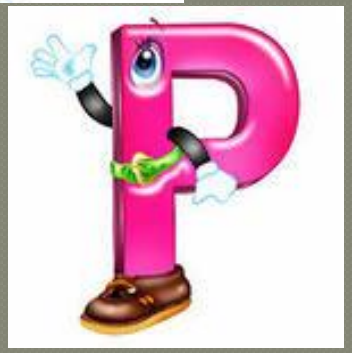
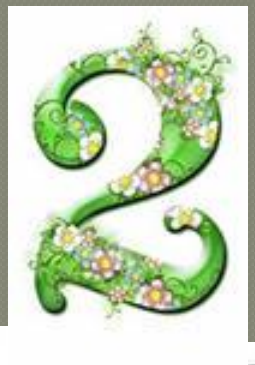
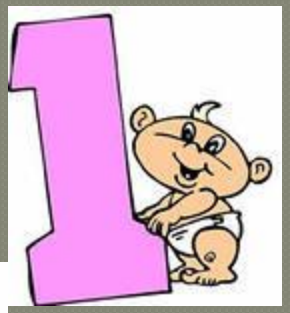
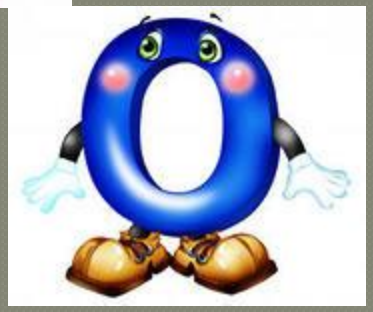
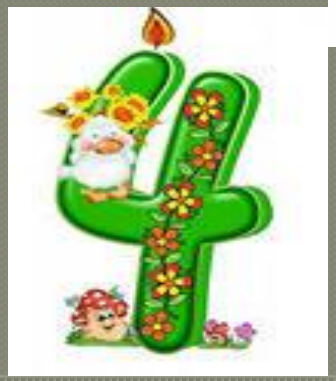
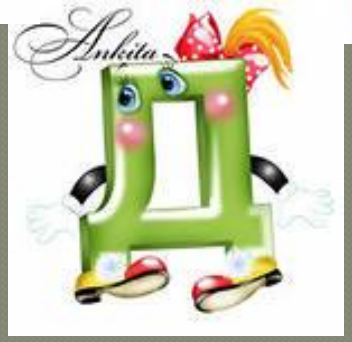

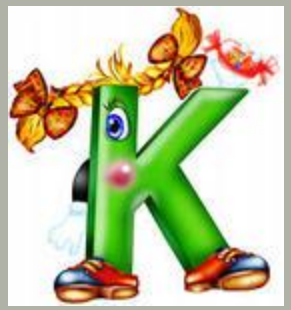
К

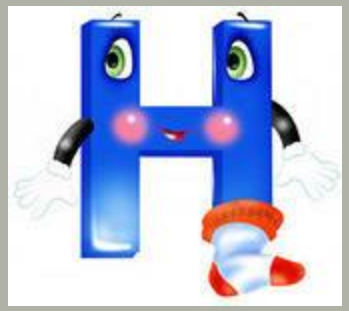
Н

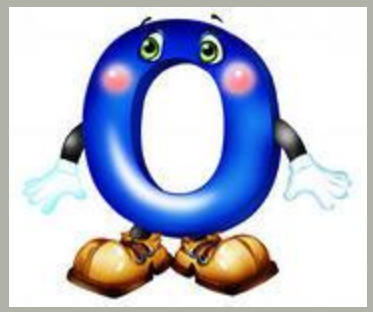
О

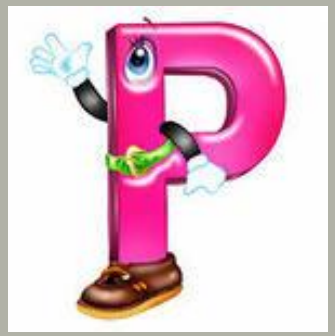
Р

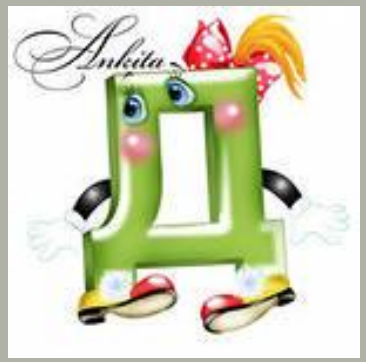
Ankita
Д

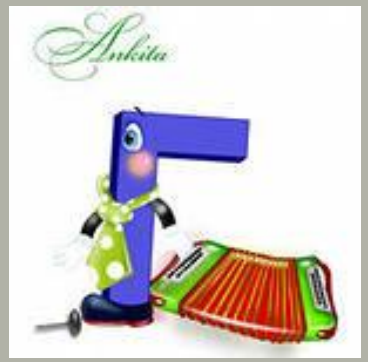
Ankita
Б

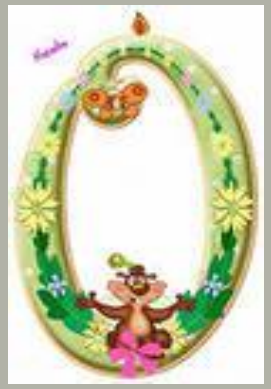
0

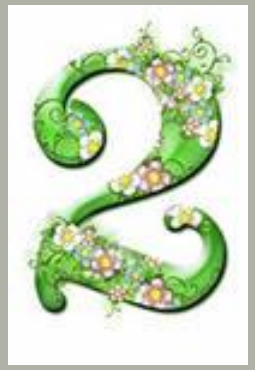
2

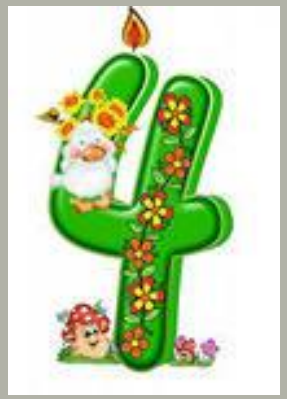
4

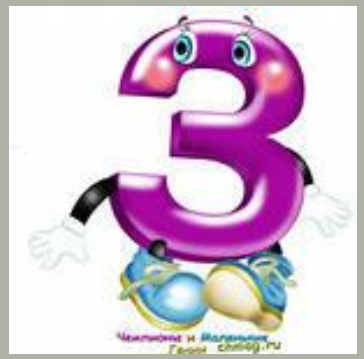
3

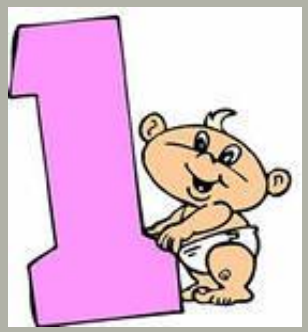
1

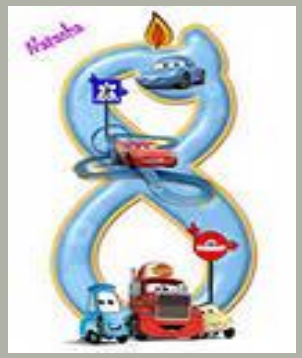
8

Деление на группы

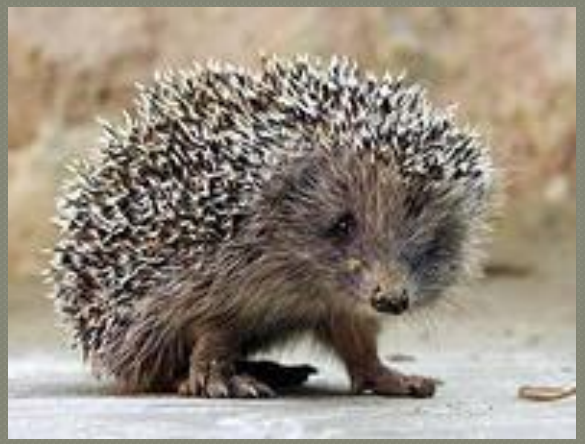

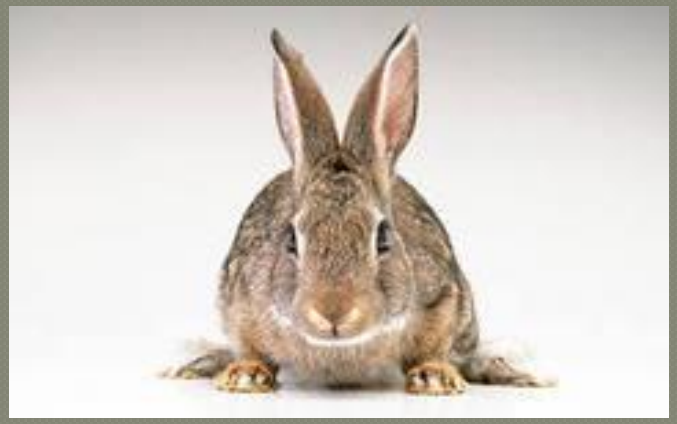

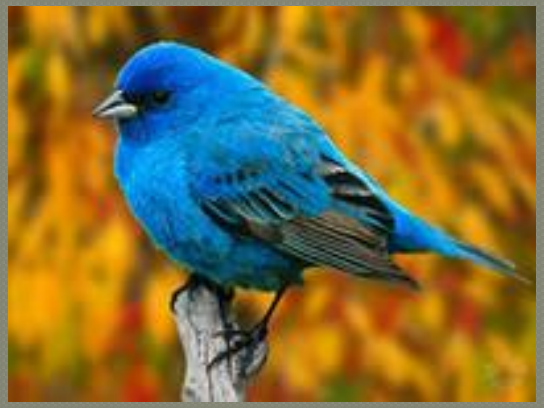

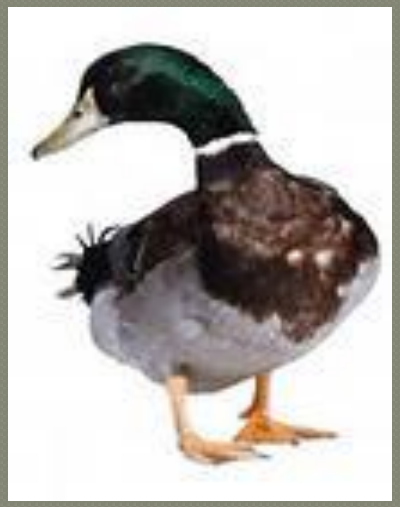

Физкультминутка

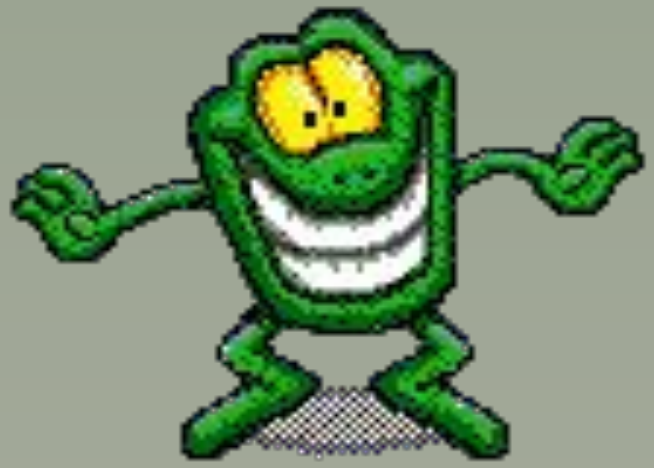

Геометрические фигуры

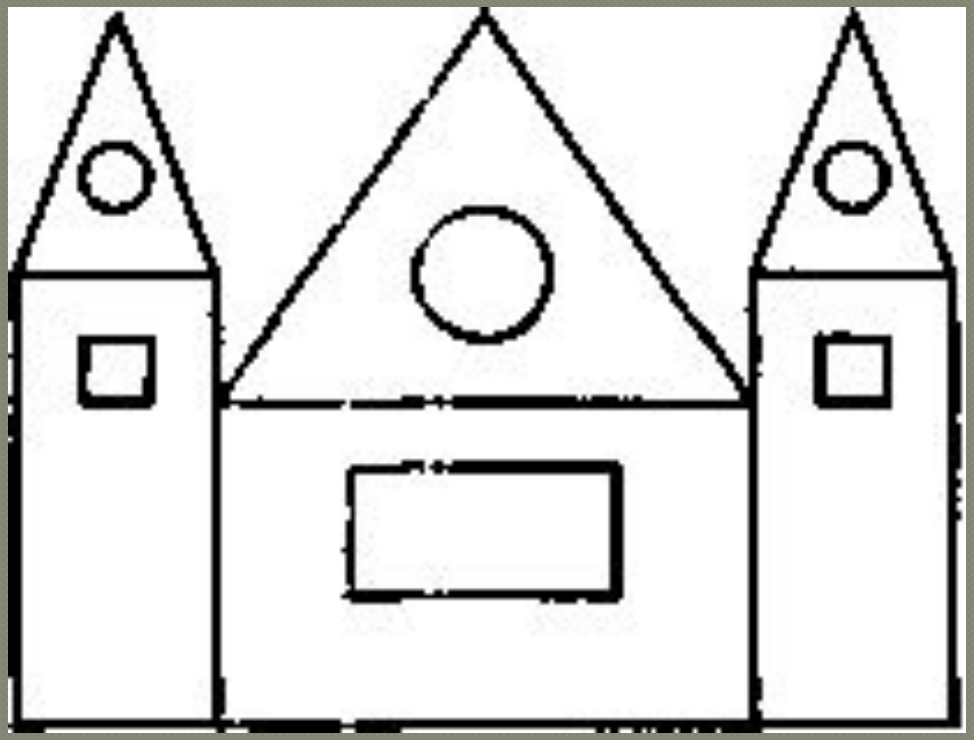

КРУГОВ –
ЧЕТЫРЁХУГОЛЬНИКОВ –
ТРЕУГОЛЬНИКОВ -

Геометрические фигуры

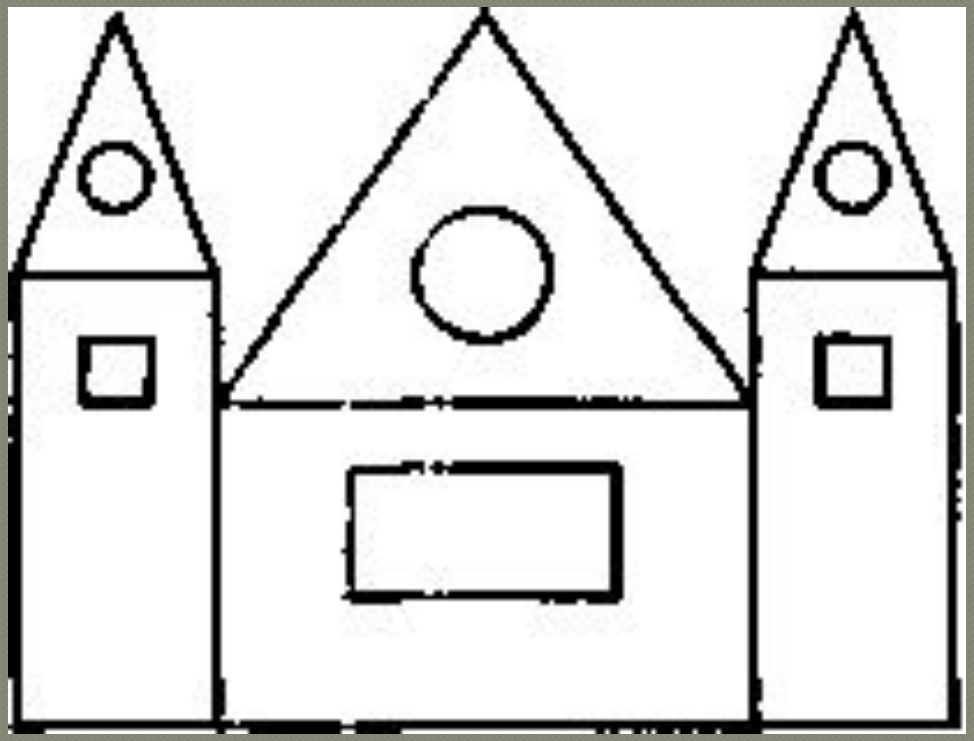

КРУГОВ – 3
ЧЕТЫРЁХУГОЛЬНИКОВ – 6
ТРЕУГОЛЬНИКОВ - 3

Будь внимателен!

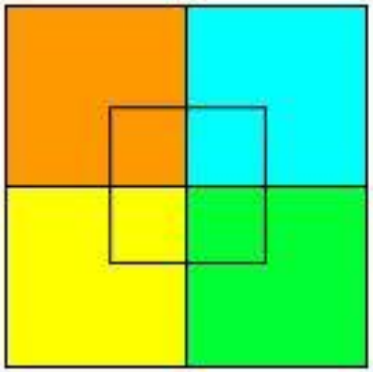

Сколько квадратов ты видишь?

8

9

10

Продолжи ряд.

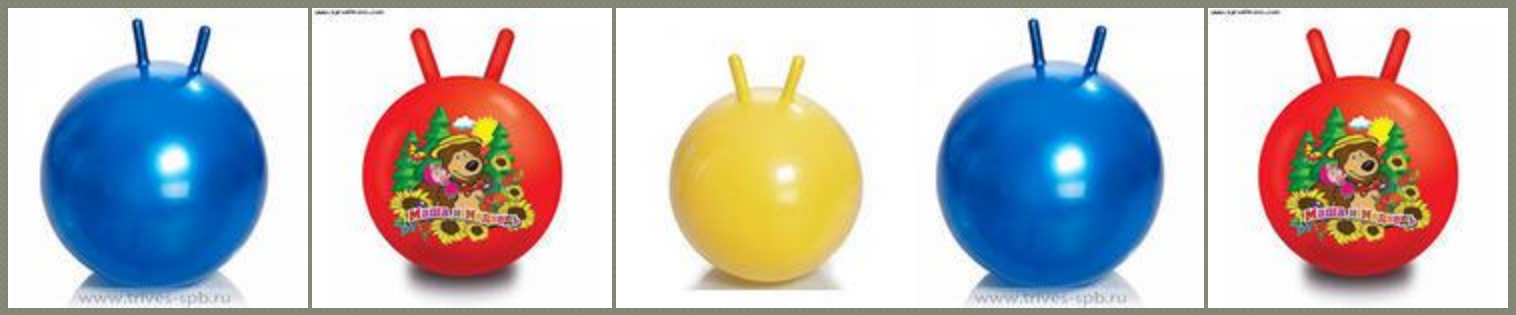

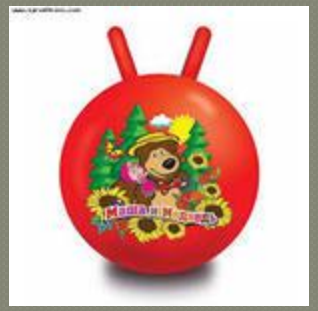

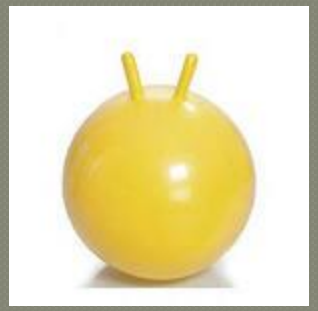

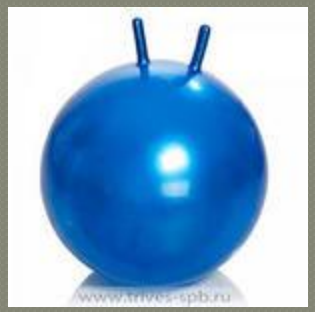

?

Вставь картинки.

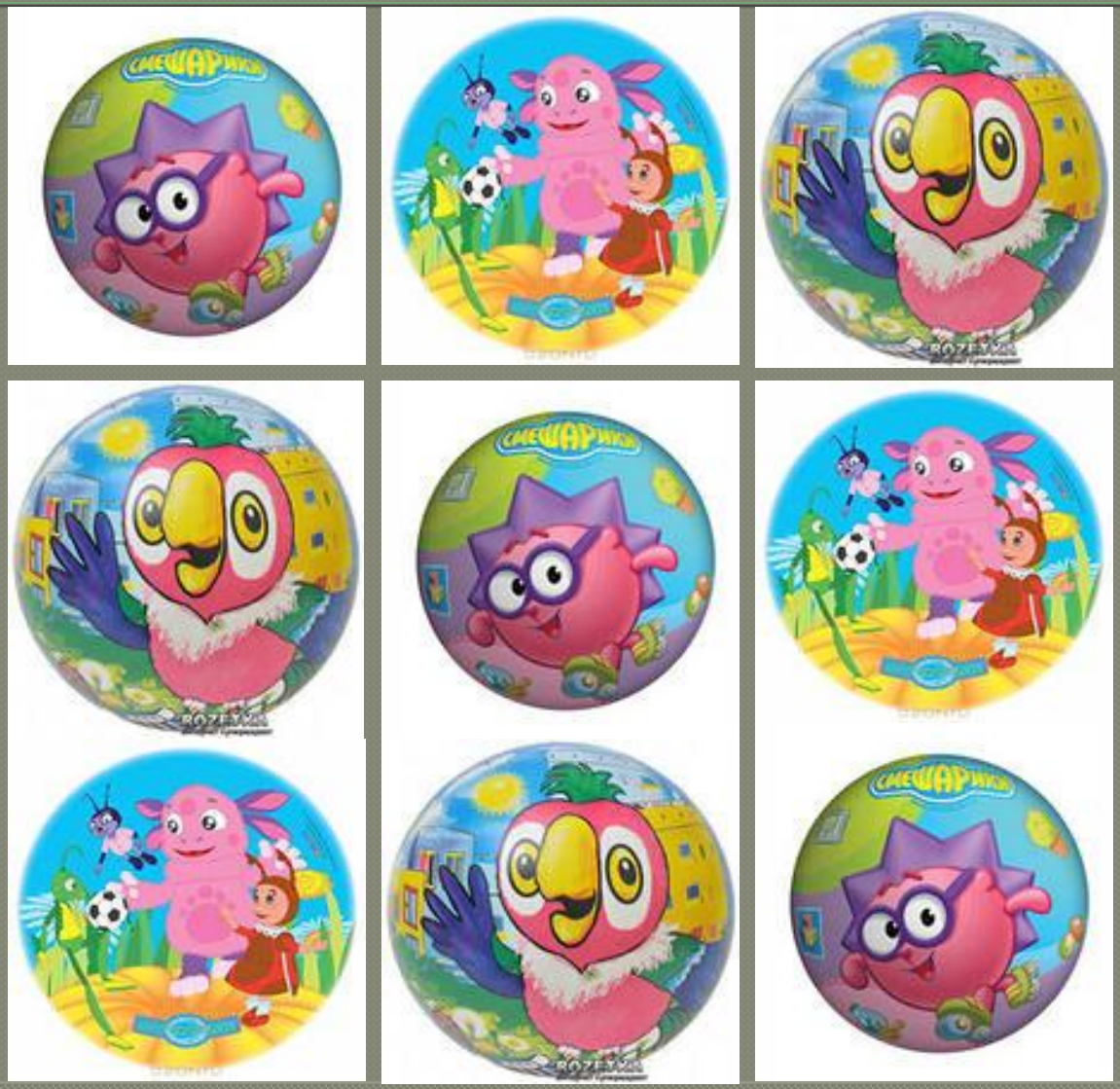

Логическая задача

Рыжий и Пёстрый клоуны выступали с мячом и шарами.
Рыжий клоун выступал не с мячиком,
А пёстрый клоун выступал не с шарами.
С какими предметами выступали Рыжий и Пёстрый клоуны?

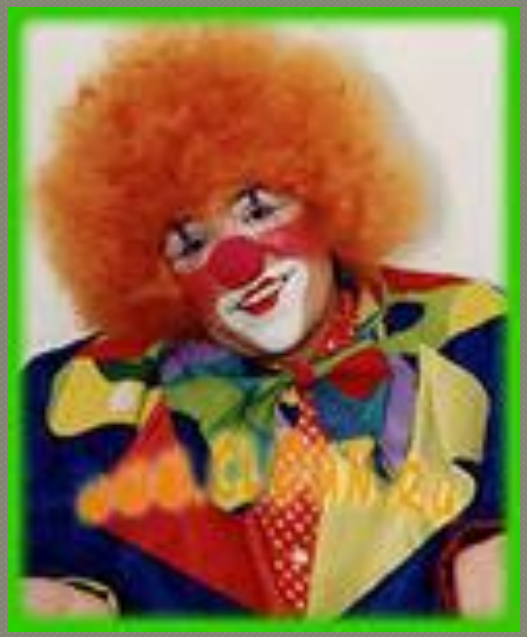

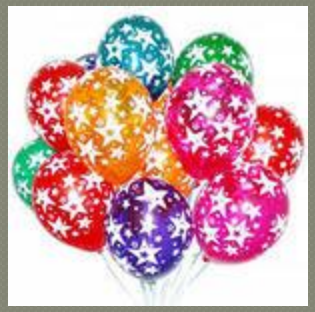

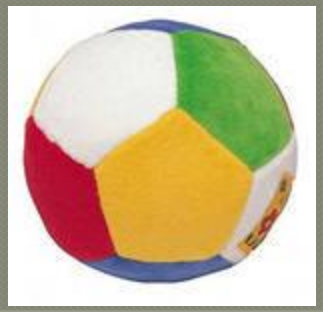

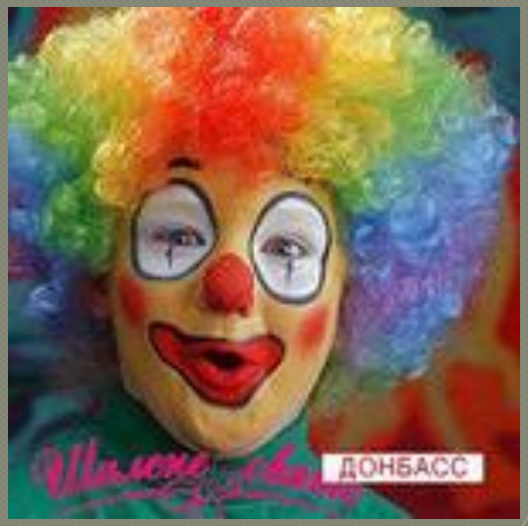

Реши задачу.

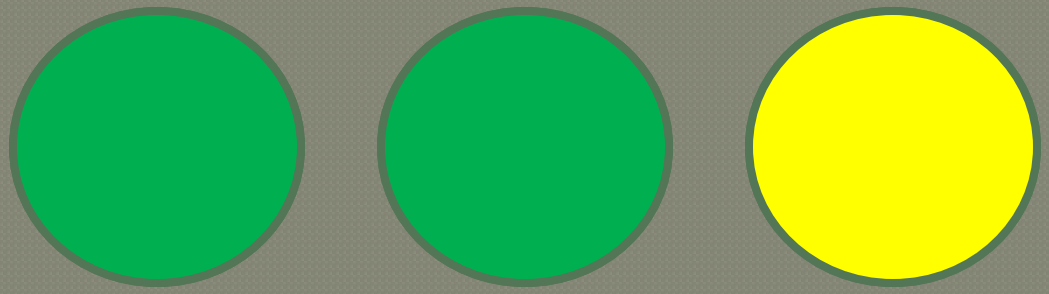

Папа купил 3 мяча зелёного и жёлтого цвета. Зелёных мячей было больше, чем жёлтых. Сколько мячей каждого цвета купил папа?

Ответ: зелёных – 2 мяча, жёлтых 1 мяч.

Презентацию составила:

Учитель начальных классов
Горькова Анна Николаевна
МОУ-СОШ с.Озерное