МАТЕМАТИКА
1 класс

ТЕМА УРОКА
«ЧАСТЬ и ЦЕЛОЕ»

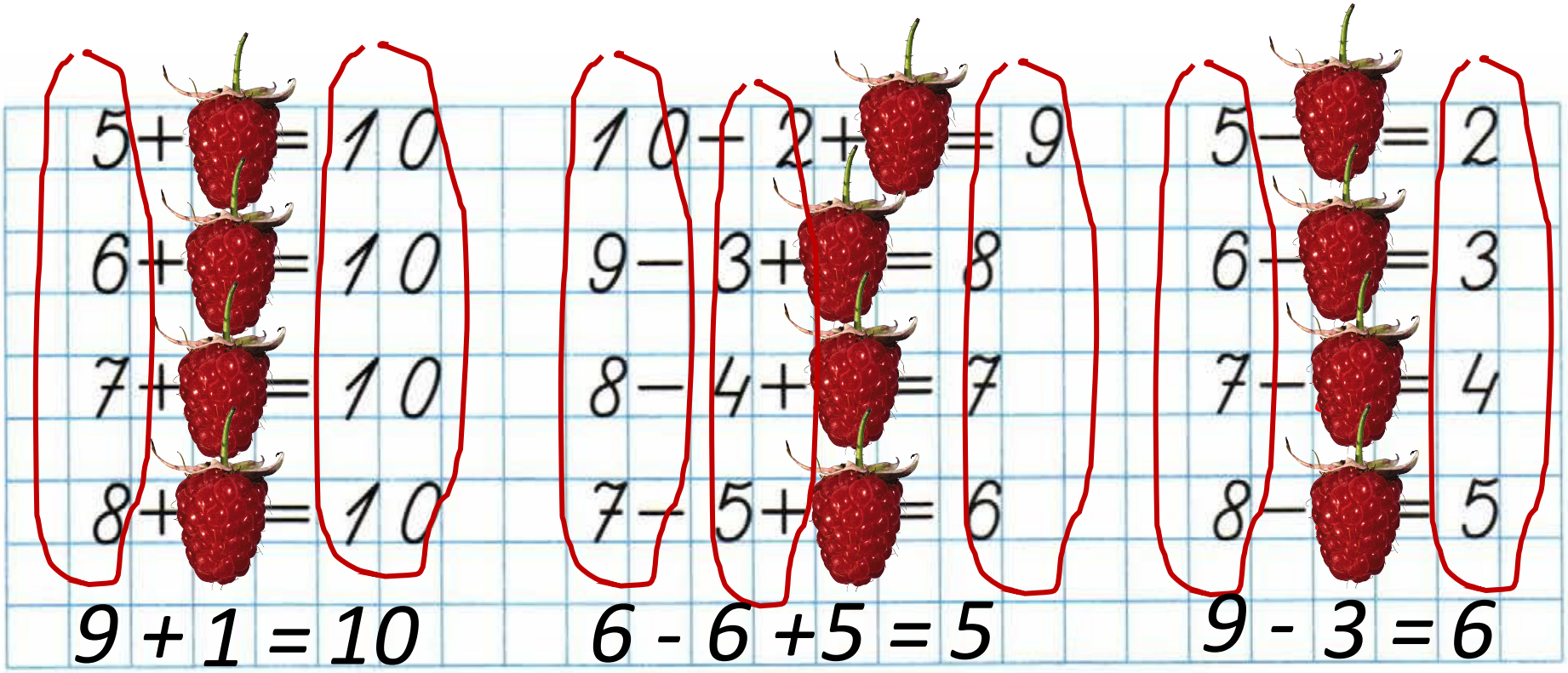
5+ =10
6+ =10
7+ =10
8+ =10
10-2+ =9
9-3+ =8
8-4+ =7
7-5+ =6
5- =2
6- =3
7- =4
8- =5
9 + 1 = 10
6 - 6 +5 = 5
9 - 3 = 6

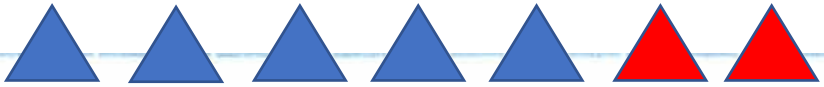

1 У Веры 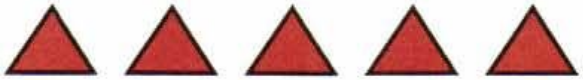 .
У Лены на 2 больше.
Сколько треугольников у Лены?

5 + 2 = 7 Ответ: 7

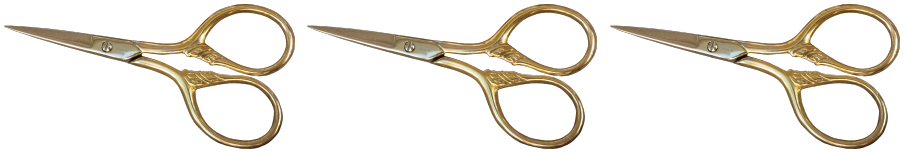

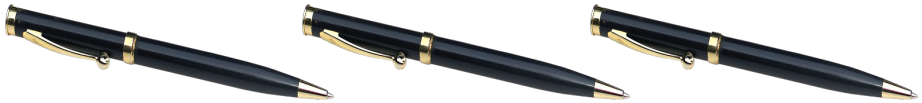

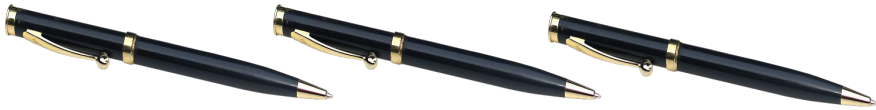

Ручек на 3 больше.
Сколько купили ручек?

3 + 3 = 6

Целое и части

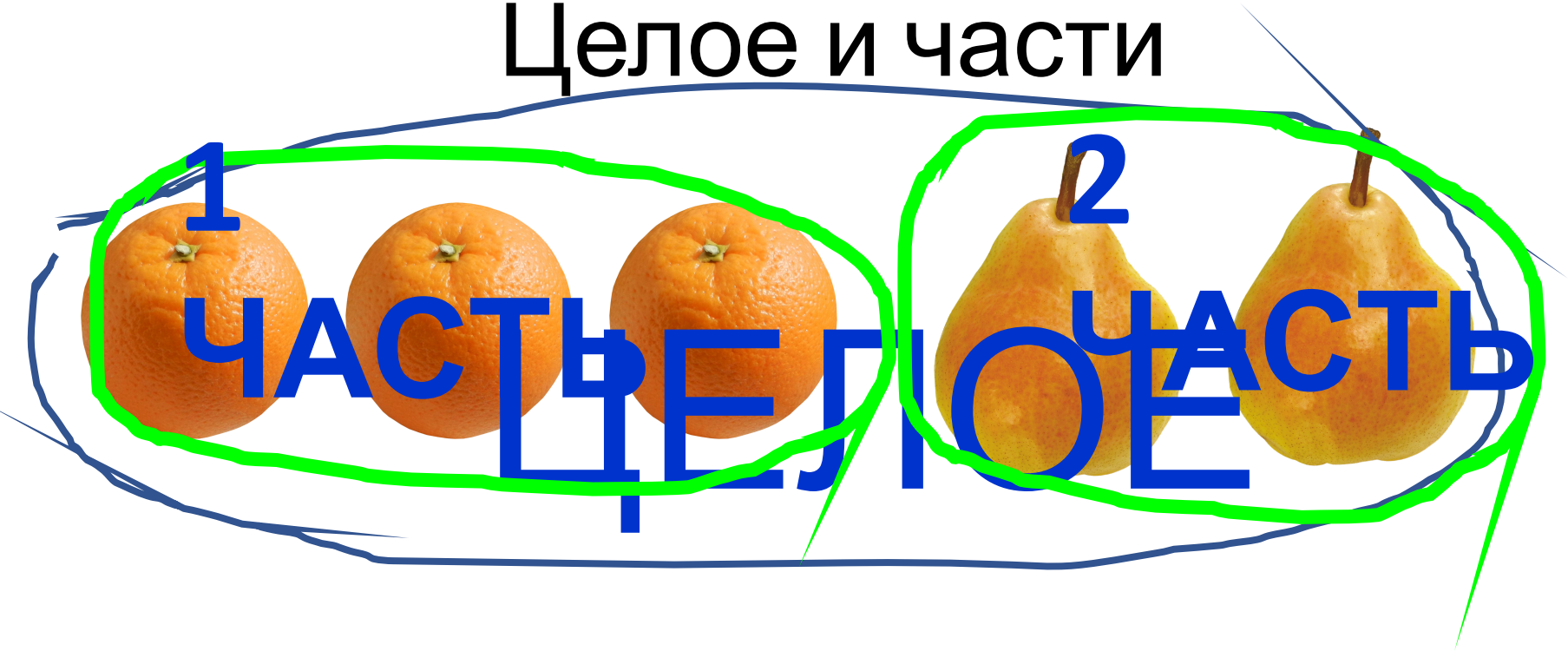

+

ЦЕЛОЕ

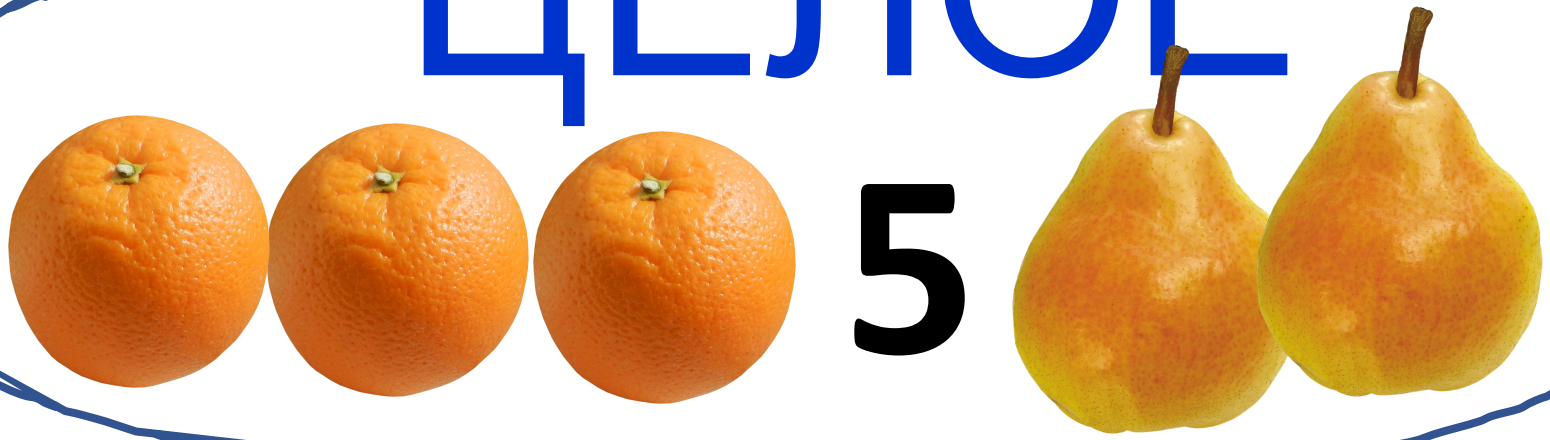

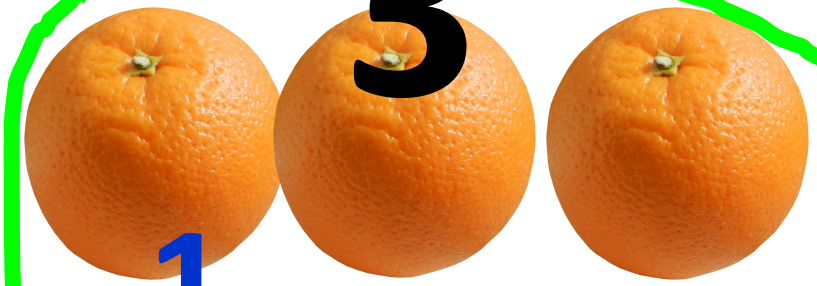

1 ЧАСТЬ

+

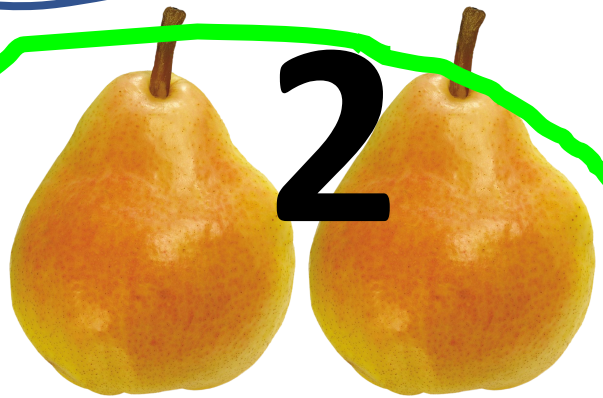

2 ЧАСТЬ

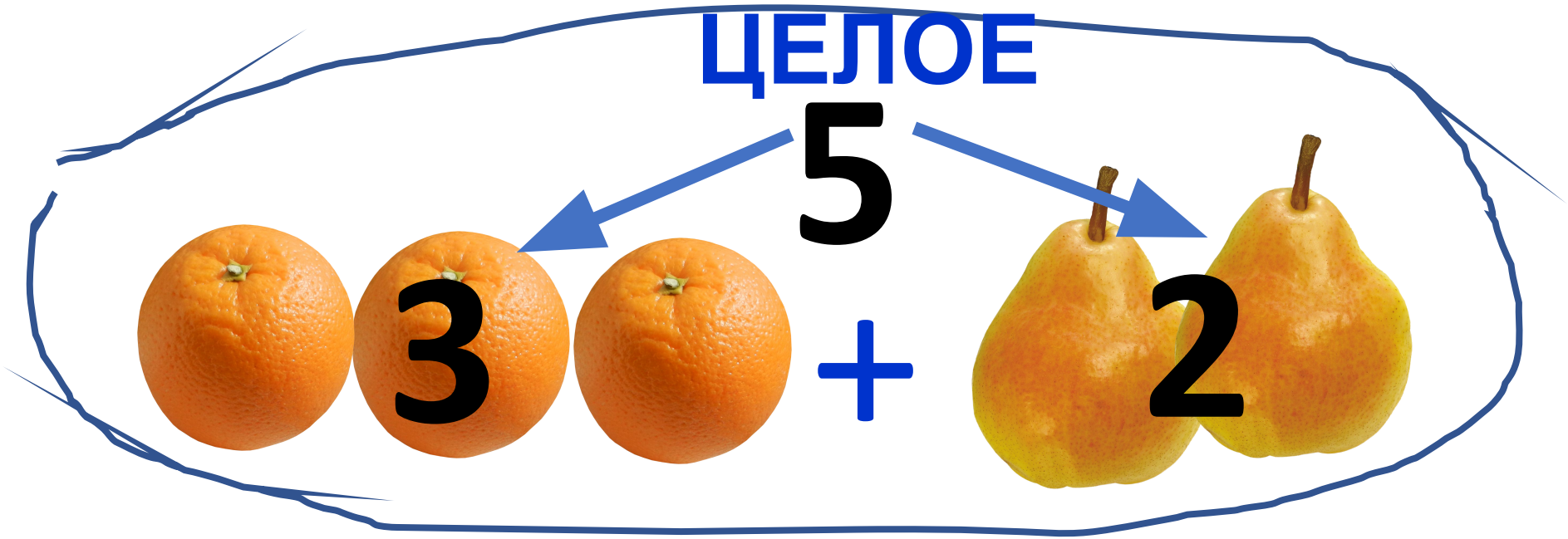

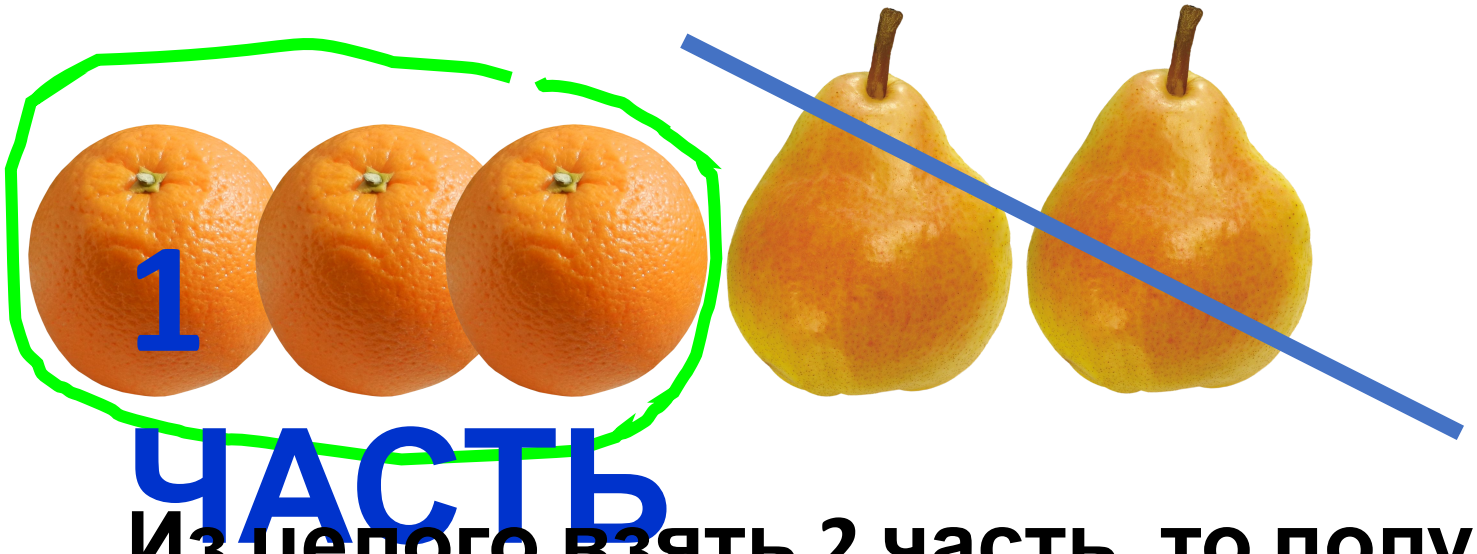

Из целого взять 2 часть, то получиться 1 часть

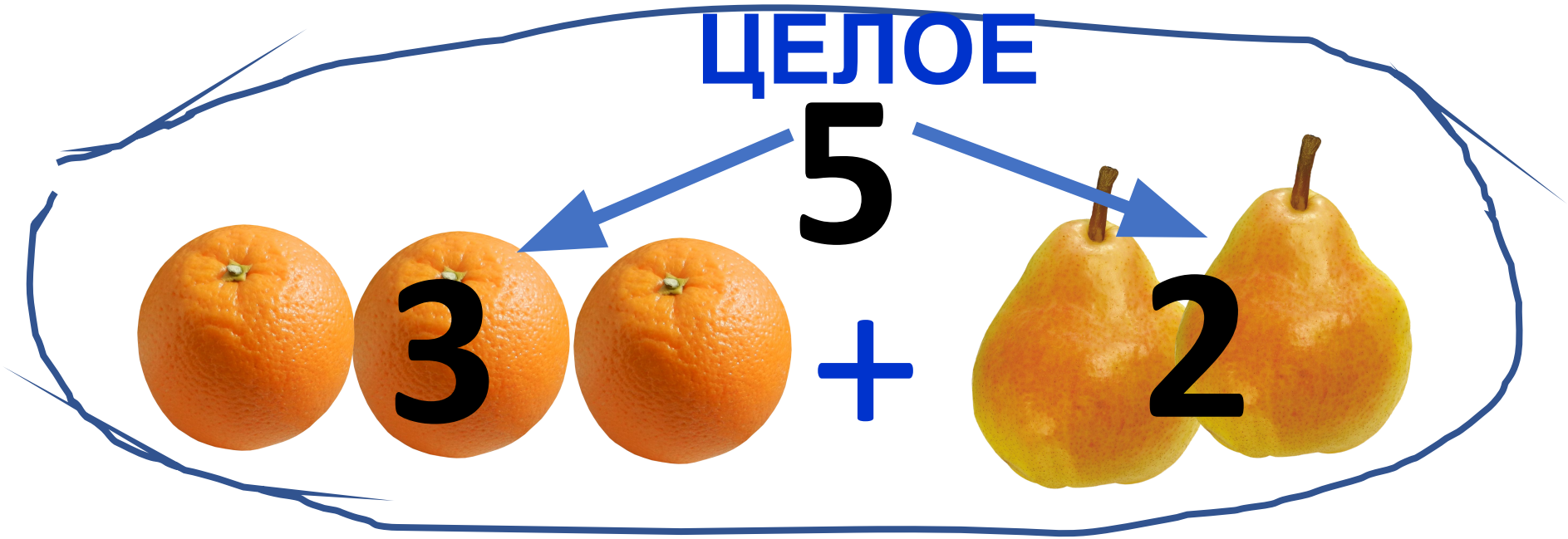

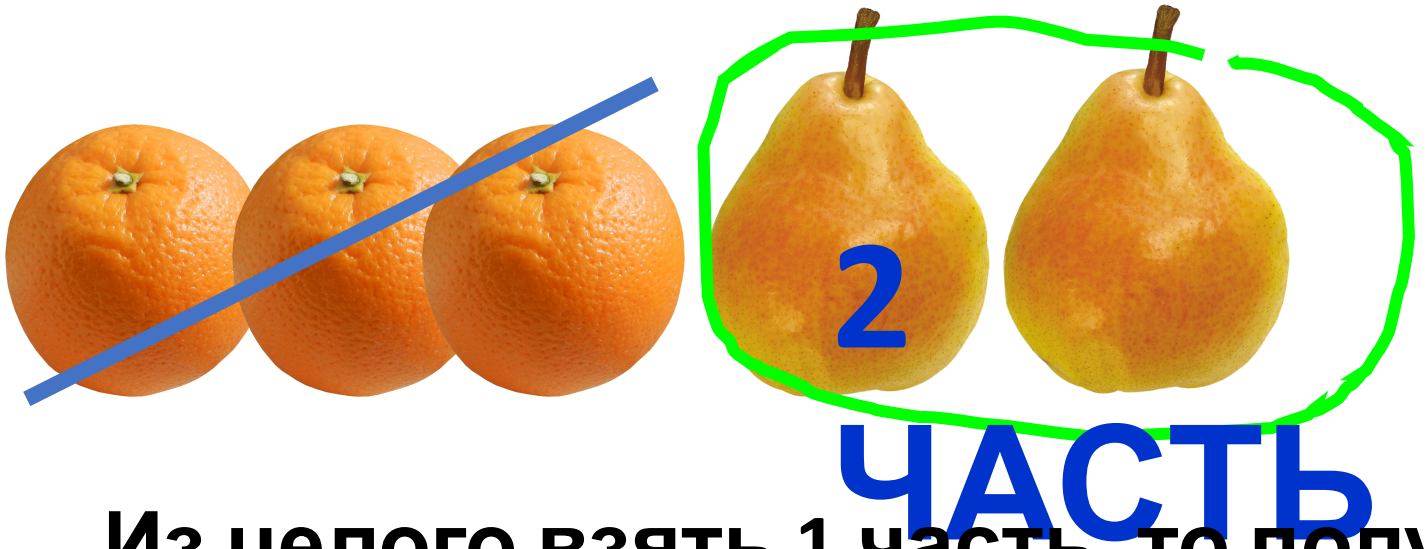

Из целого взять 1 часть, то получиться 2 часть

4 + 2 = 6

1 ЧАСТЬ

2 ЧАСТЬ

ЦЕЛОЕ

+

4 + 2 = 6

1 ЧАСТЬ

2 ЧАСТЬ

ЦЕЛОЕ

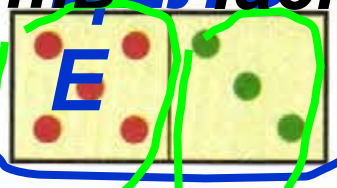

6

4 + 2

6 - 2 = 4

ЦЕЛОЕ - 2 ЧАСТЬ = 1 ЧАСТЬ

4 + 2 = 6

1 ЧАСТЬ

2 ЧАСТЬ

ЦЕЛОЕ

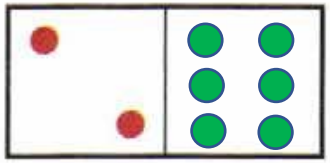

6

4 + 2

6 - 4 = 2

ЦЕЛОЕ - 1 ЧАСТЬ = 2 ЧАСТЬ

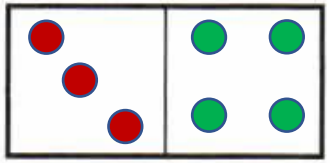

1 часть 2 часть

ЦЕЛО

5+ 3= 8	2+ 6= 8	3+ 4= 7
8− 3= 5	8− 2= 6	7− 3= 4
8− 5= 3	8− 6= 2	7− 4= 3

1

У Миши 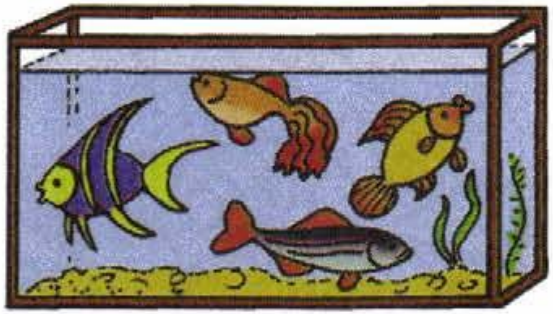 У Коли 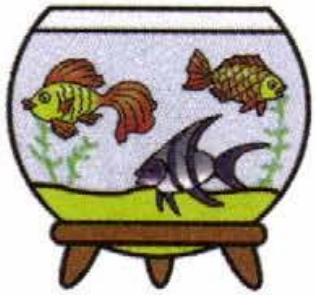

На сколько больше рыбок у Миши, чем у Коли?

4 > 3 **4 – 3 = 1** Ответ: **1**

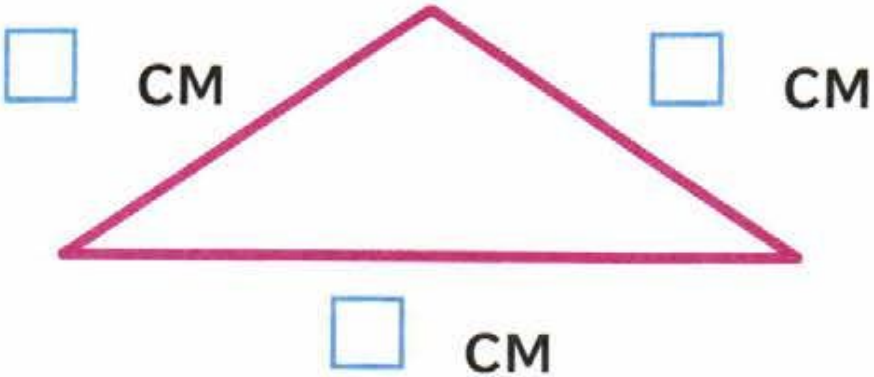

□ см = □ см

□ см > □ см

СПАСИБО ЗА УРОК!