Қош келдіңіздер!

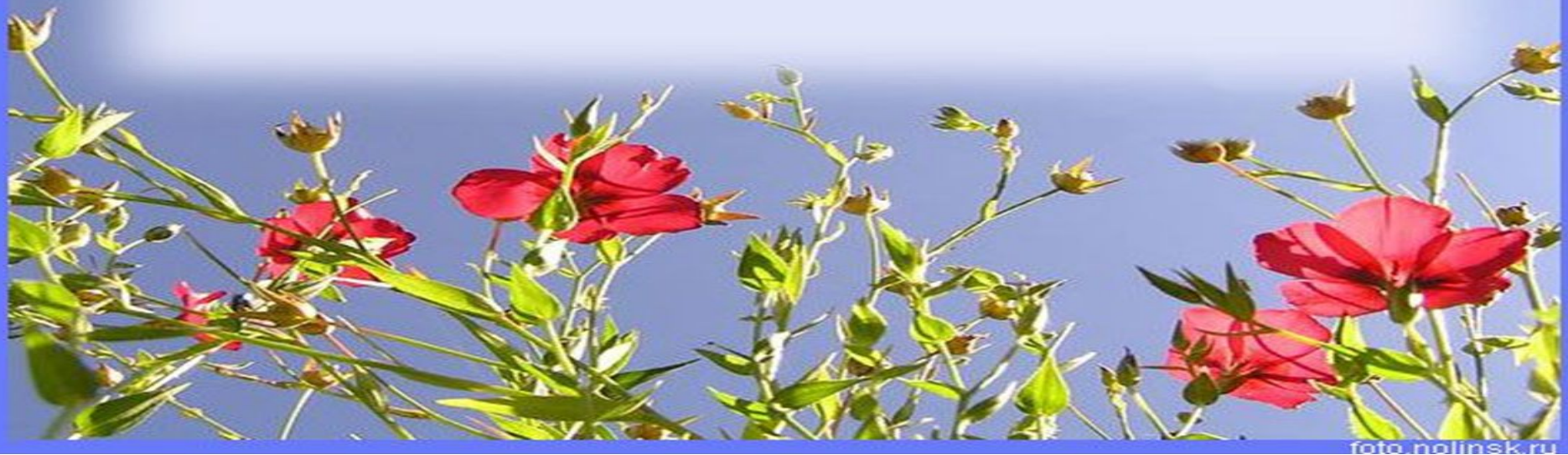

Алтын қақпа

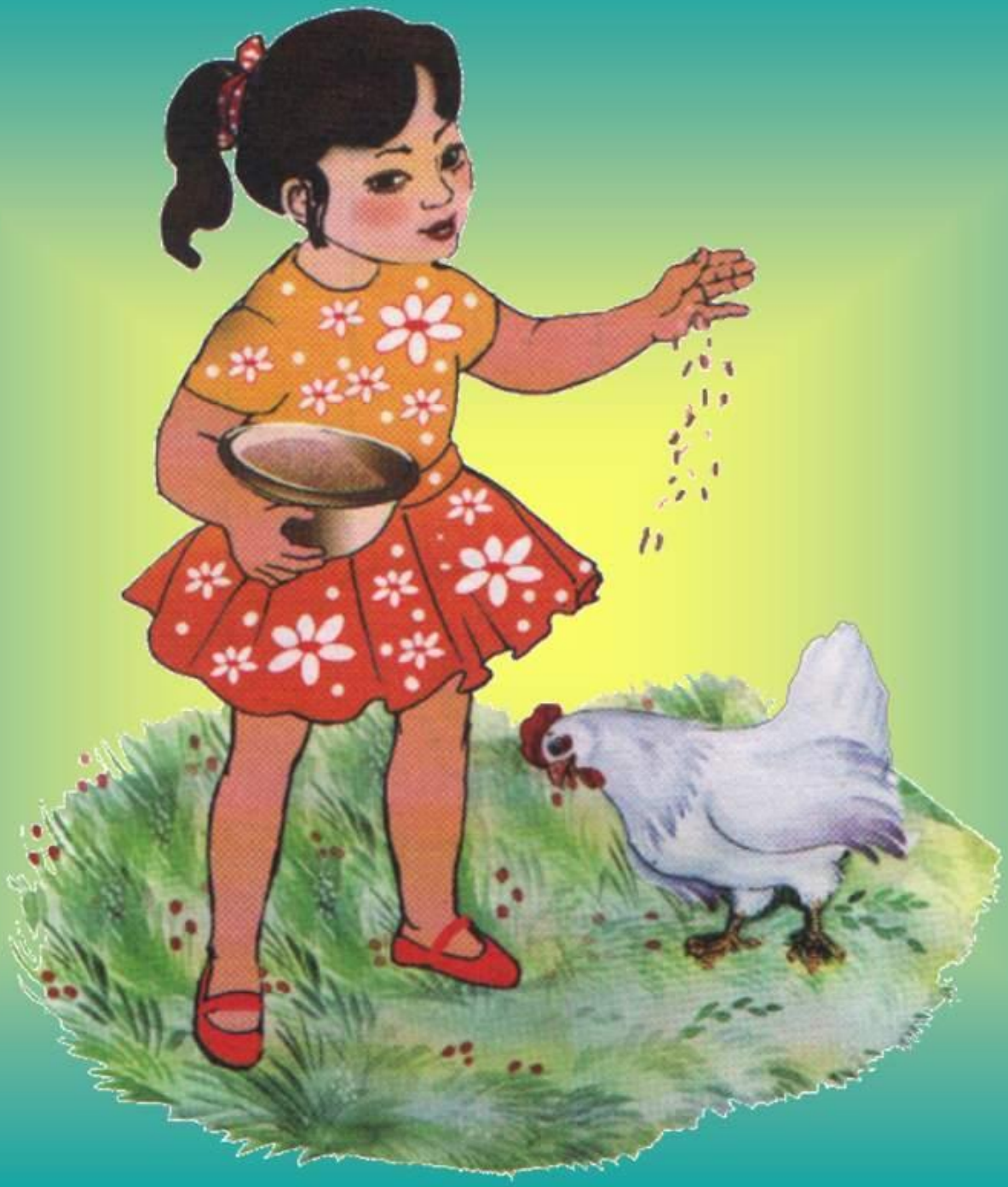

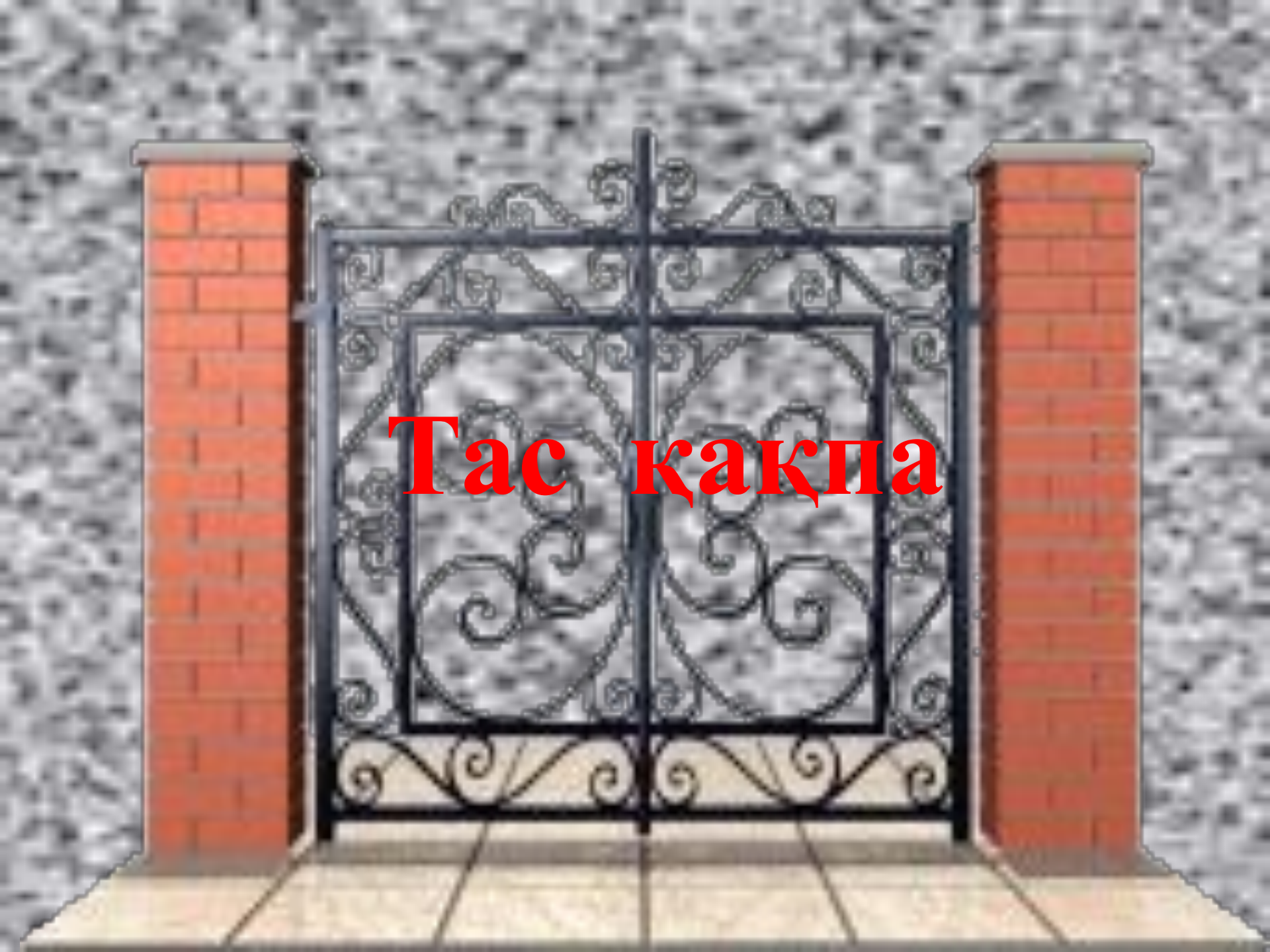
Тас қақпа

2

1

3

6

4

5

Көрермен сайысы

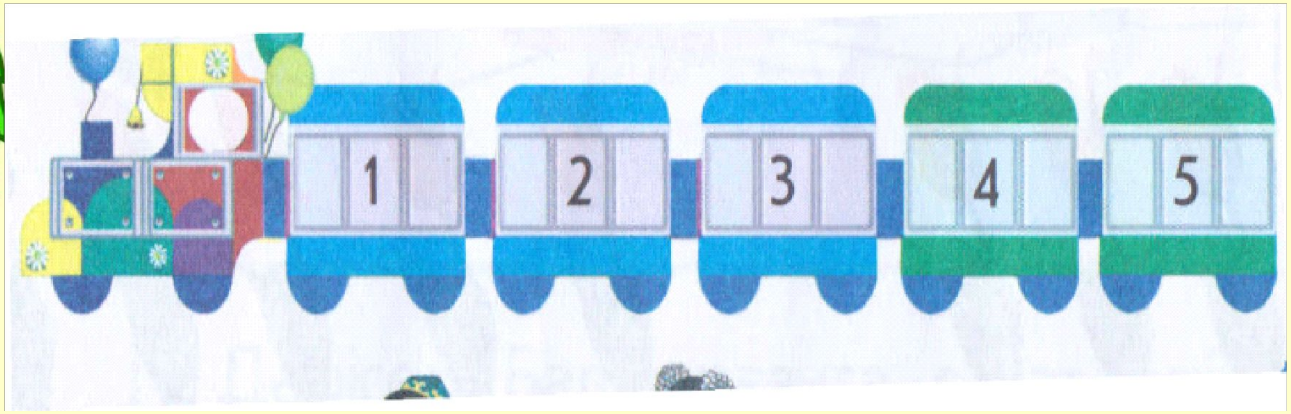
1
2
3
4
5

Математика сайысы

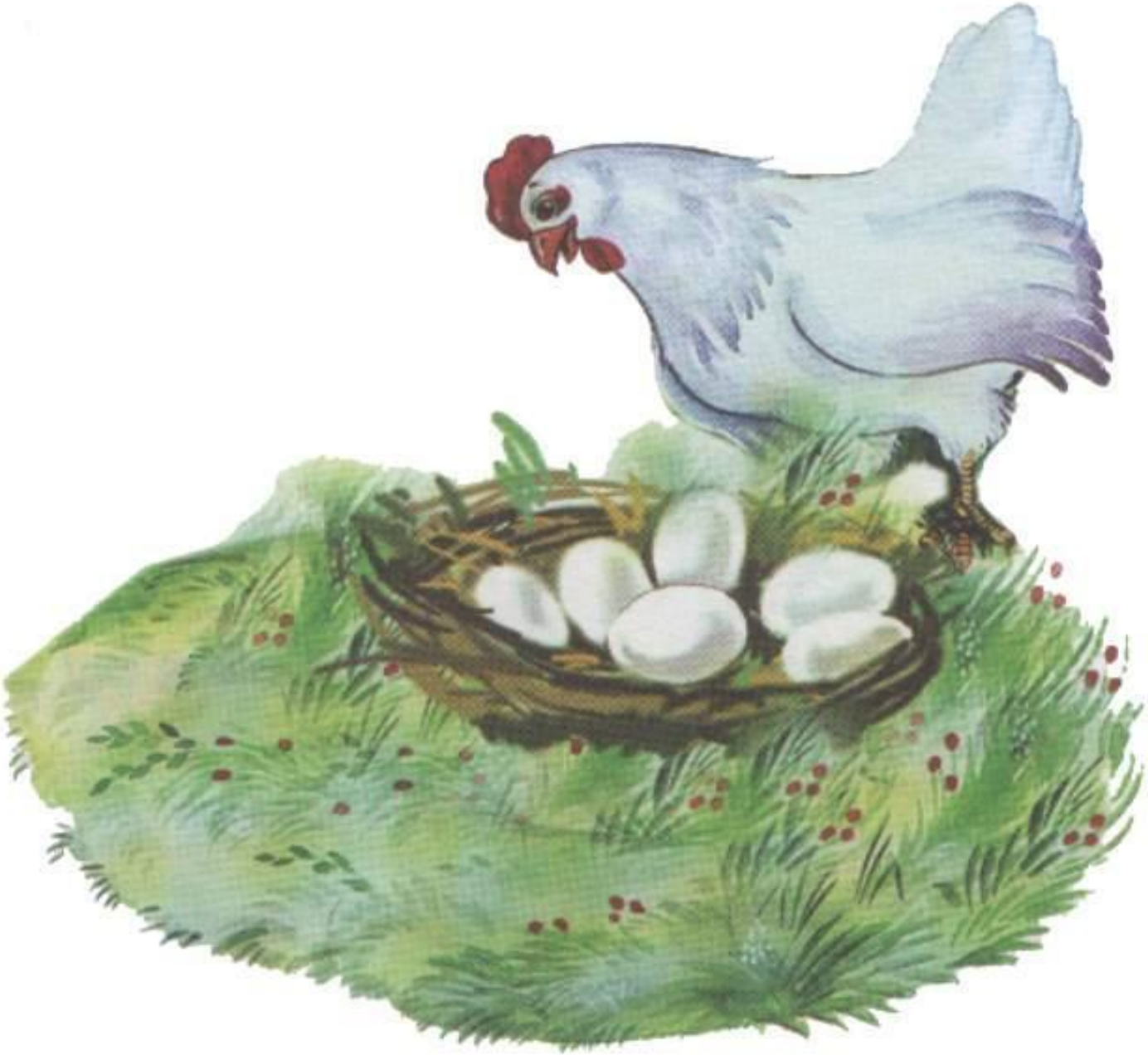

Күміс қақпа

Математикалық сайыс

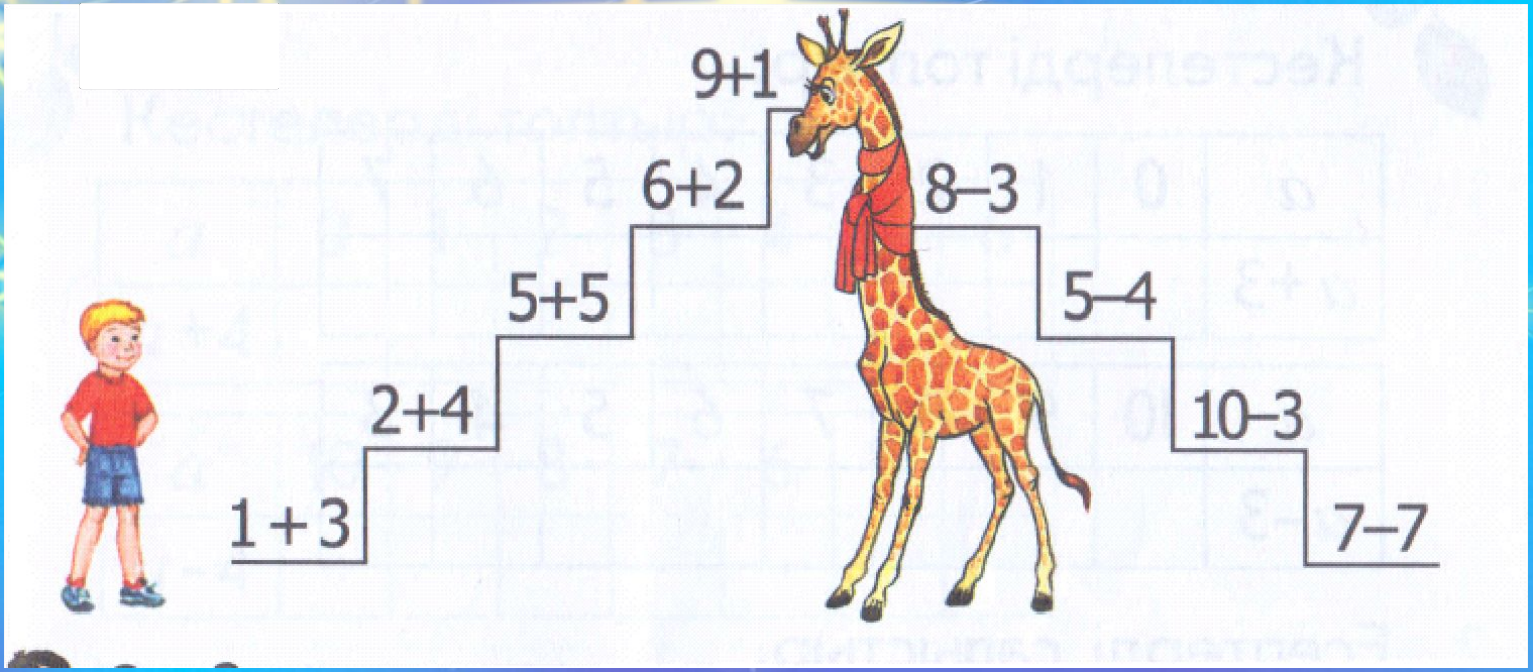

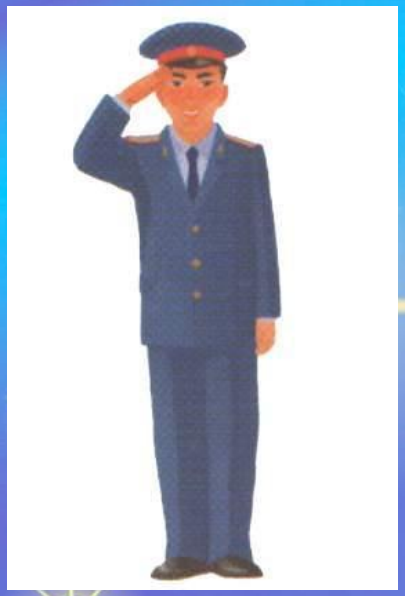
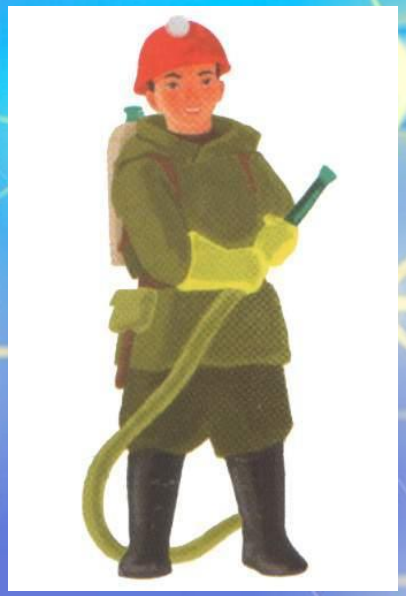
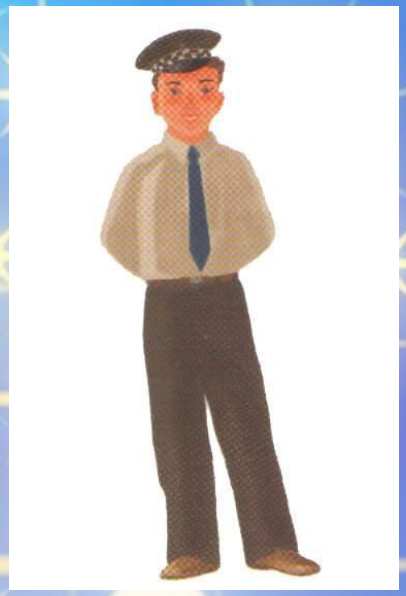
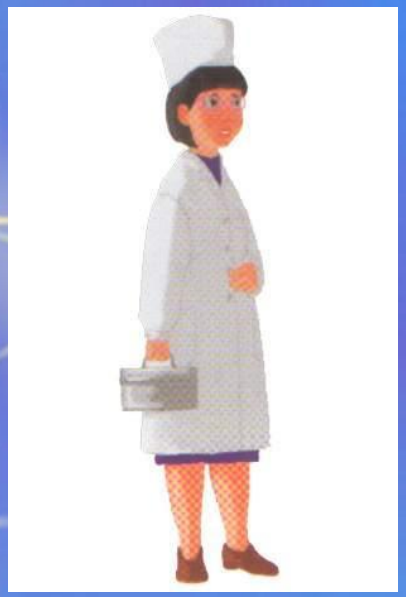
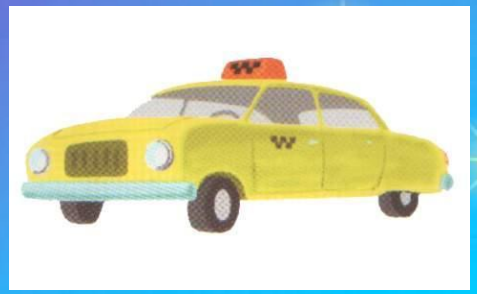
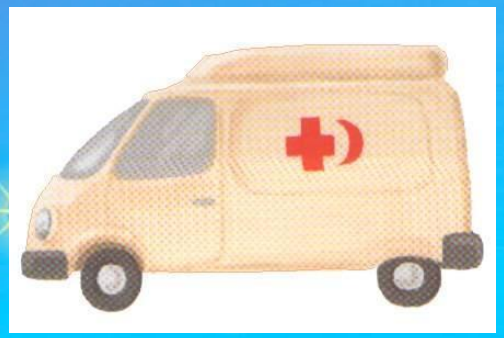
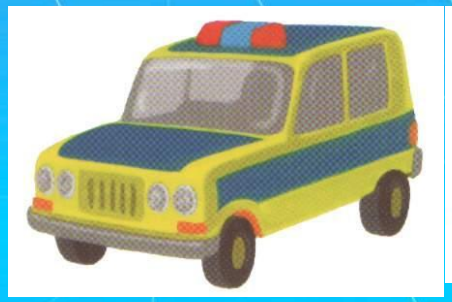
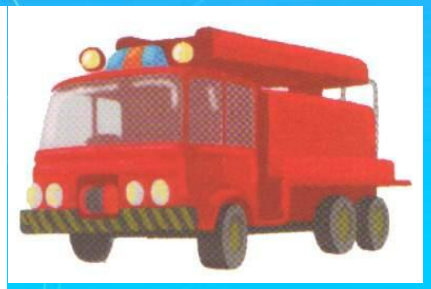

Көрермен сайысы

Ойыншықтар дүкені

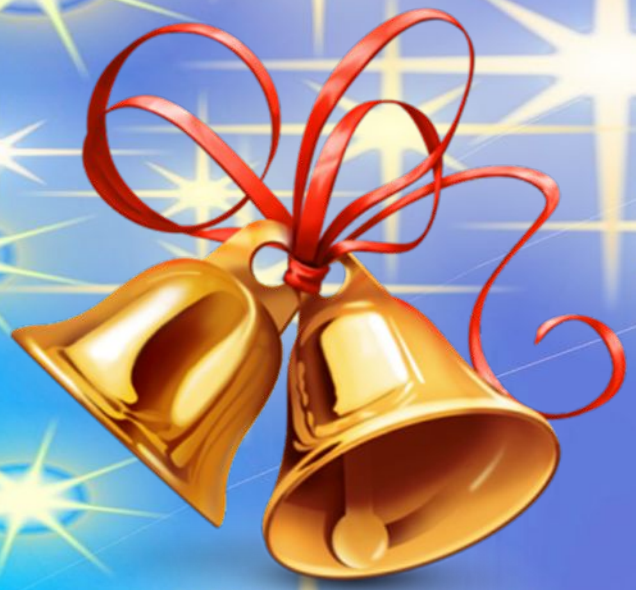

Сиыр бізге не береді?

Ойыншықтар дүкені

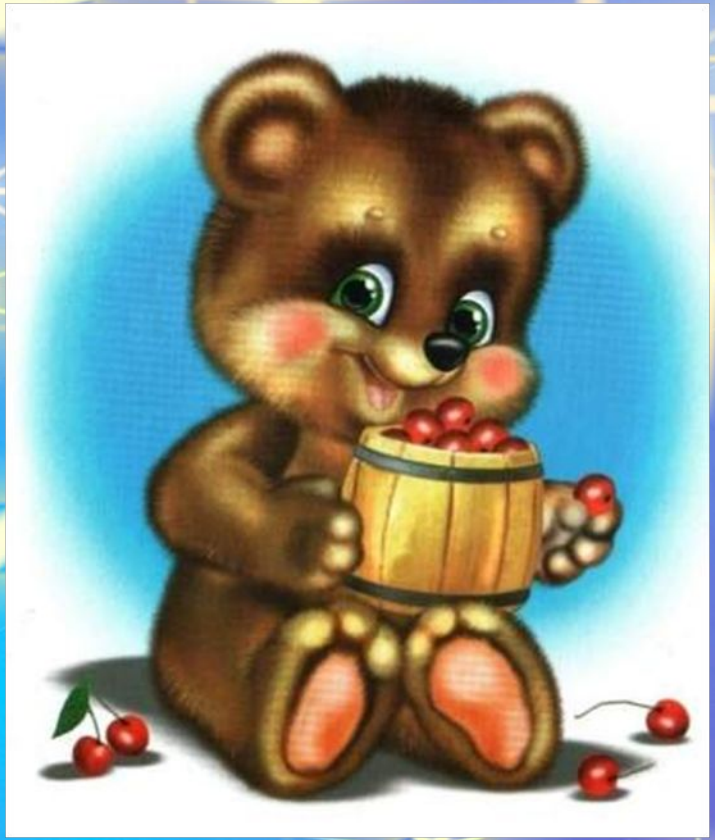

Сиыр бізге не береді?

Ойыншықтар дүкені

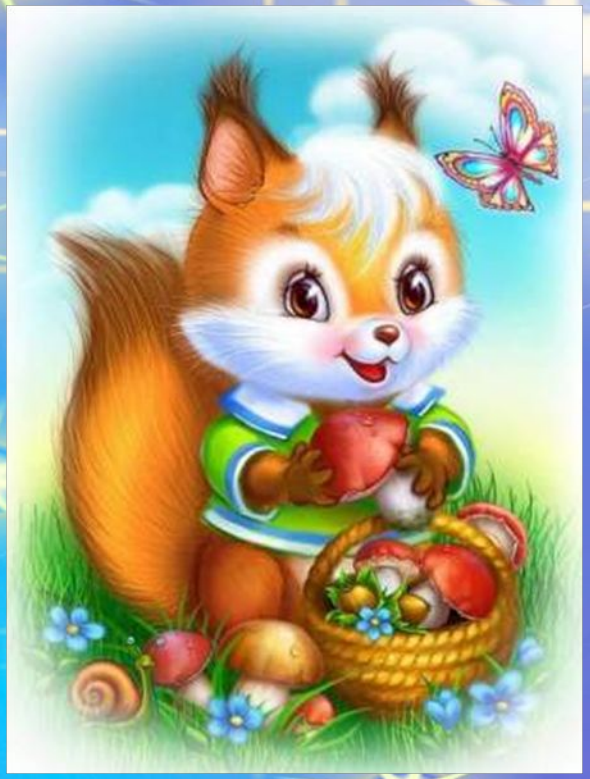

Жылқының сүті қалай аталады?

Ойыншықтар дүкені

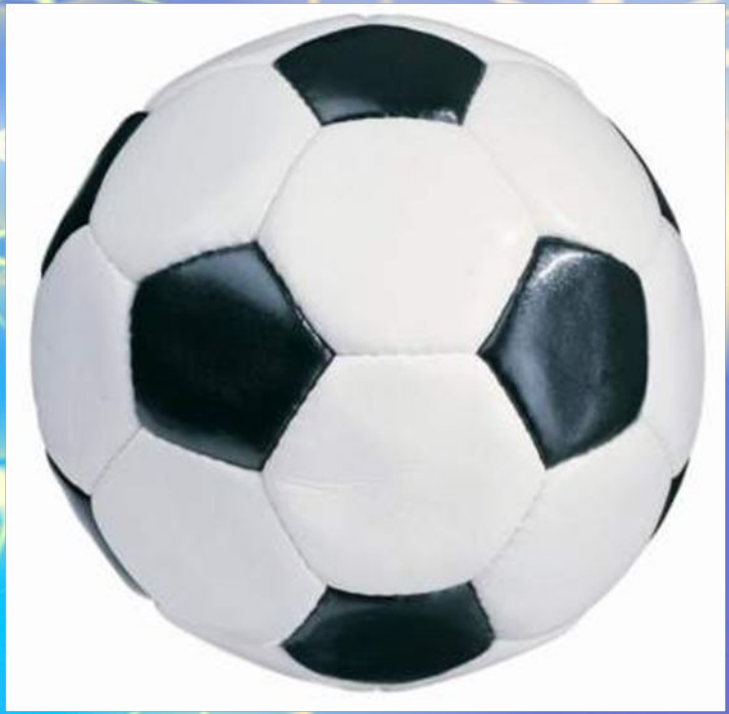

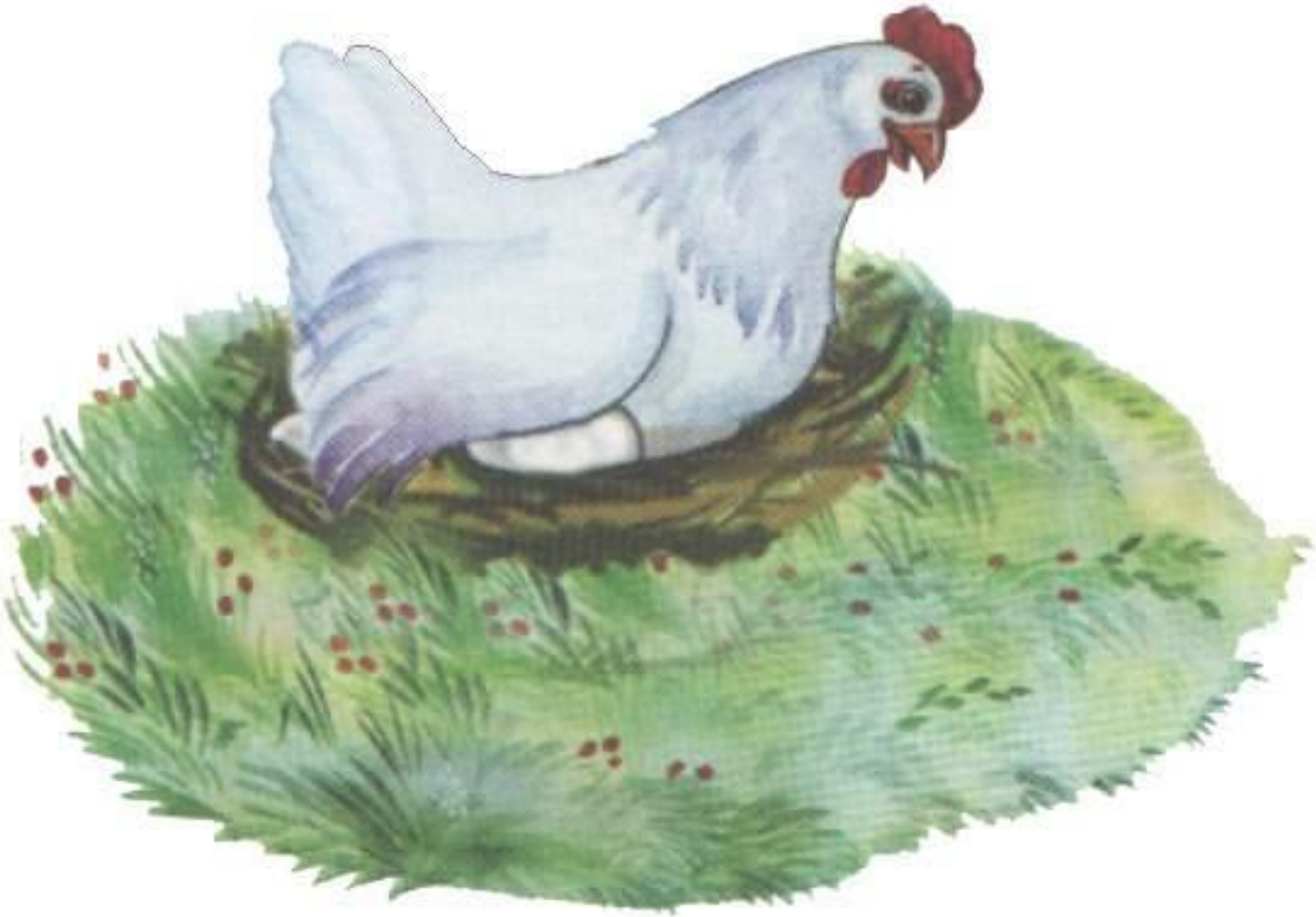

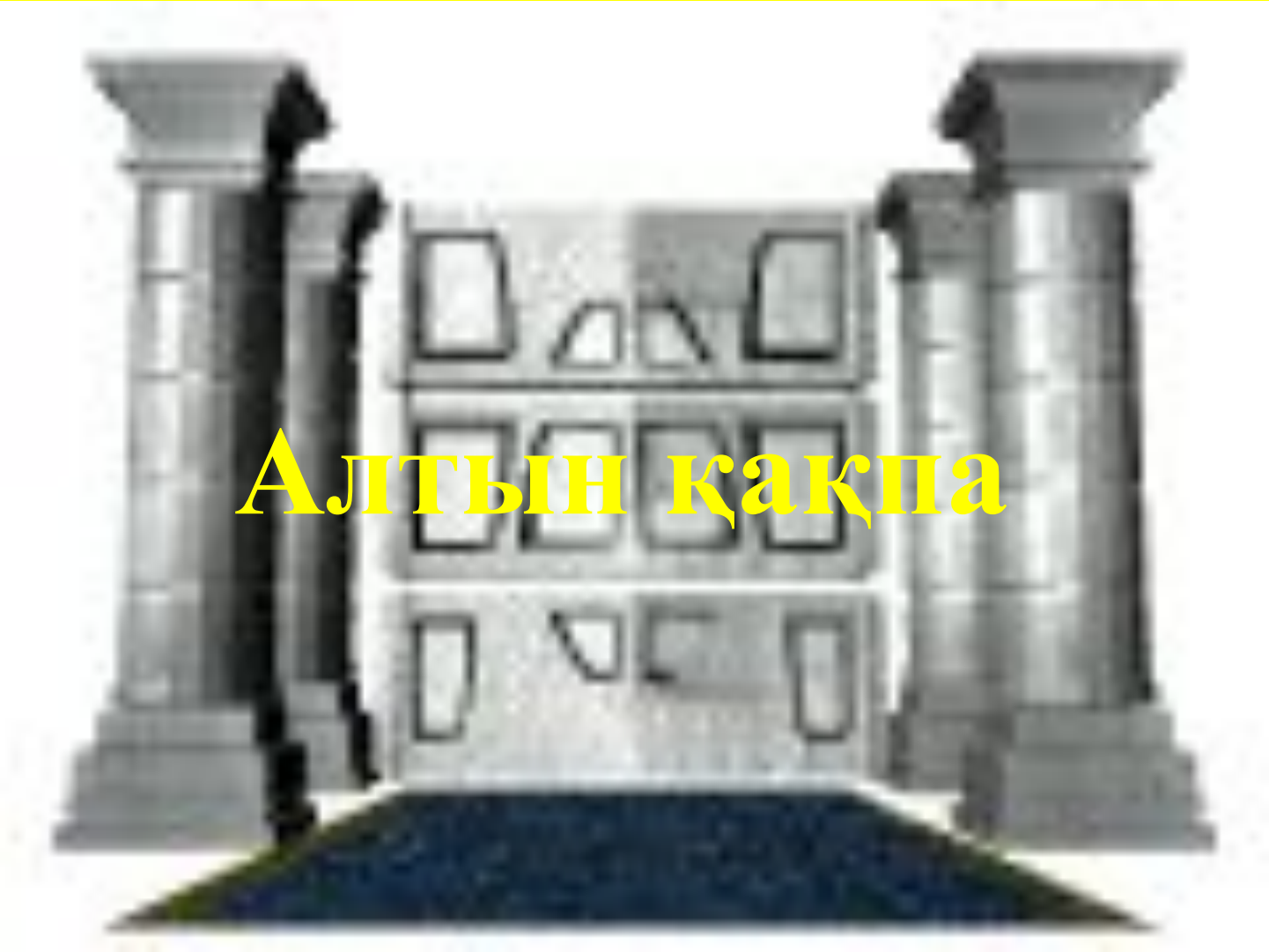

Жылқының сүті қалай аталады?

Алтын қақпа

Төт түліктің төлін ата

Үш сан аптай отырып сана

ЖАРАЙСЫҢ!!!

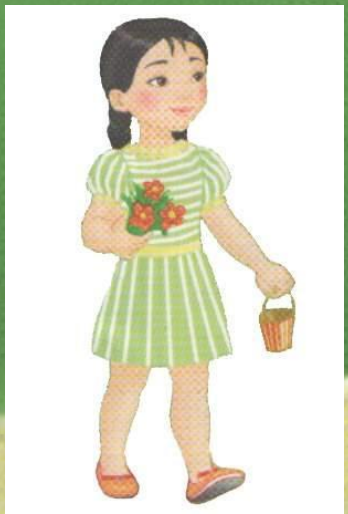

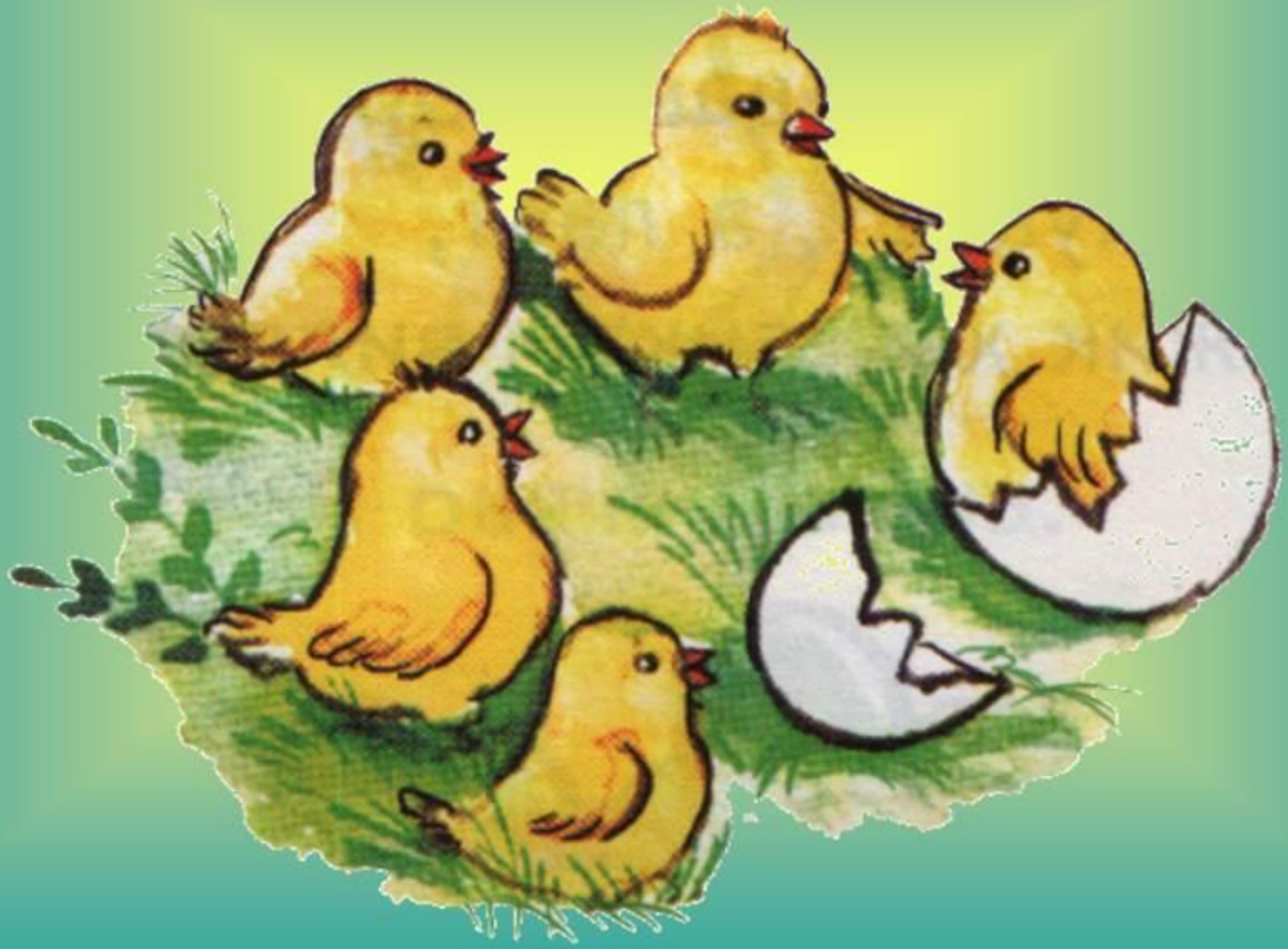

НАЗАР АУДАРҒАНДАРЫҢЫЗҒА РАХМЕТ!!!