ТЕМА УРОКА:
На сколько больше? На сколько меньше?

Цель: научить детей выяснять, на сколько в одной из сравнительных групп предметов меньше(больше), чем в другой?

учебник. С.14-15

Устные упражнения.
Повторение изученного материала.

- 1. Счёт предметов.
- -Дама сдавала в багаж: диван, чемодан, саквояж, корзину, картину, картонку и маленькую собачонку.
- - Сколько предметов сдала дама в бага (6)

Устные упражнения. Повторение изученного материала.

- 2.Упражнения на закрепление представлений о свойствах предметов, взаимном расположении предметов в пространстве.

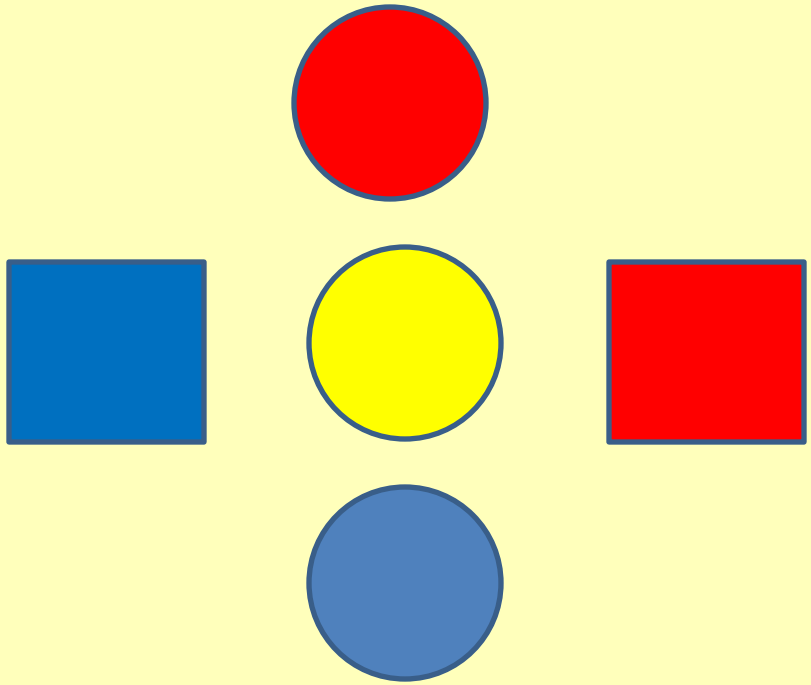

- Игра «Составь узор» (дети выполняют работу под диктовку учителя.)

3. Упражнение в сравнении двух групп предметов.

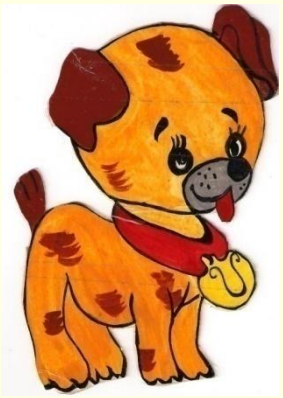

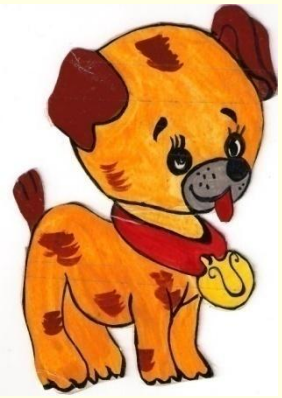

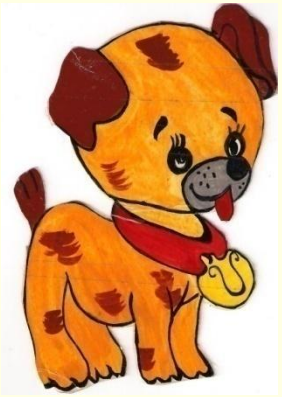

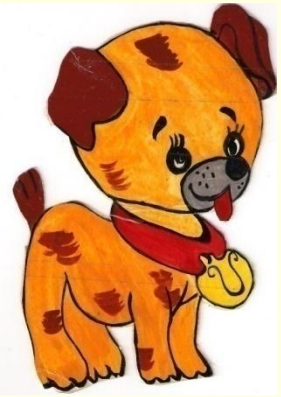

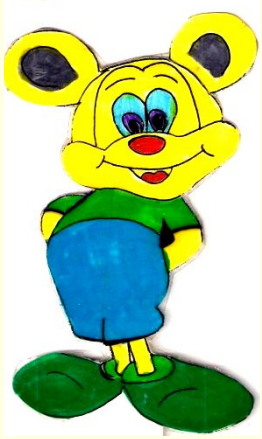

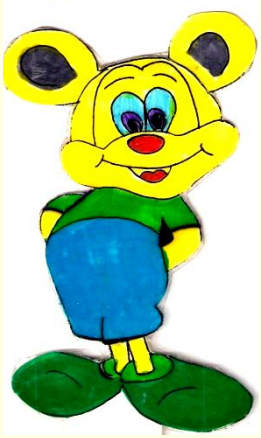

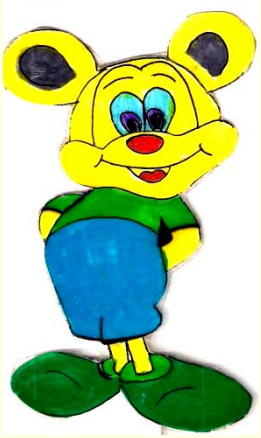

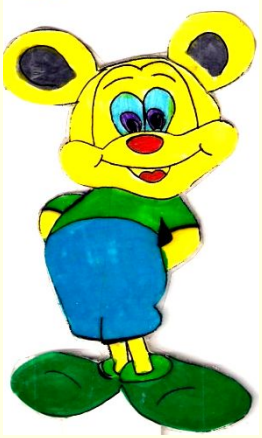

- Сравните сколько игрушек на верхней полке, на нижней?
- Вывод: **на верхней полке игрушек больше, значит на нижней их будет меньше.**

III. *Работа над новой темой*

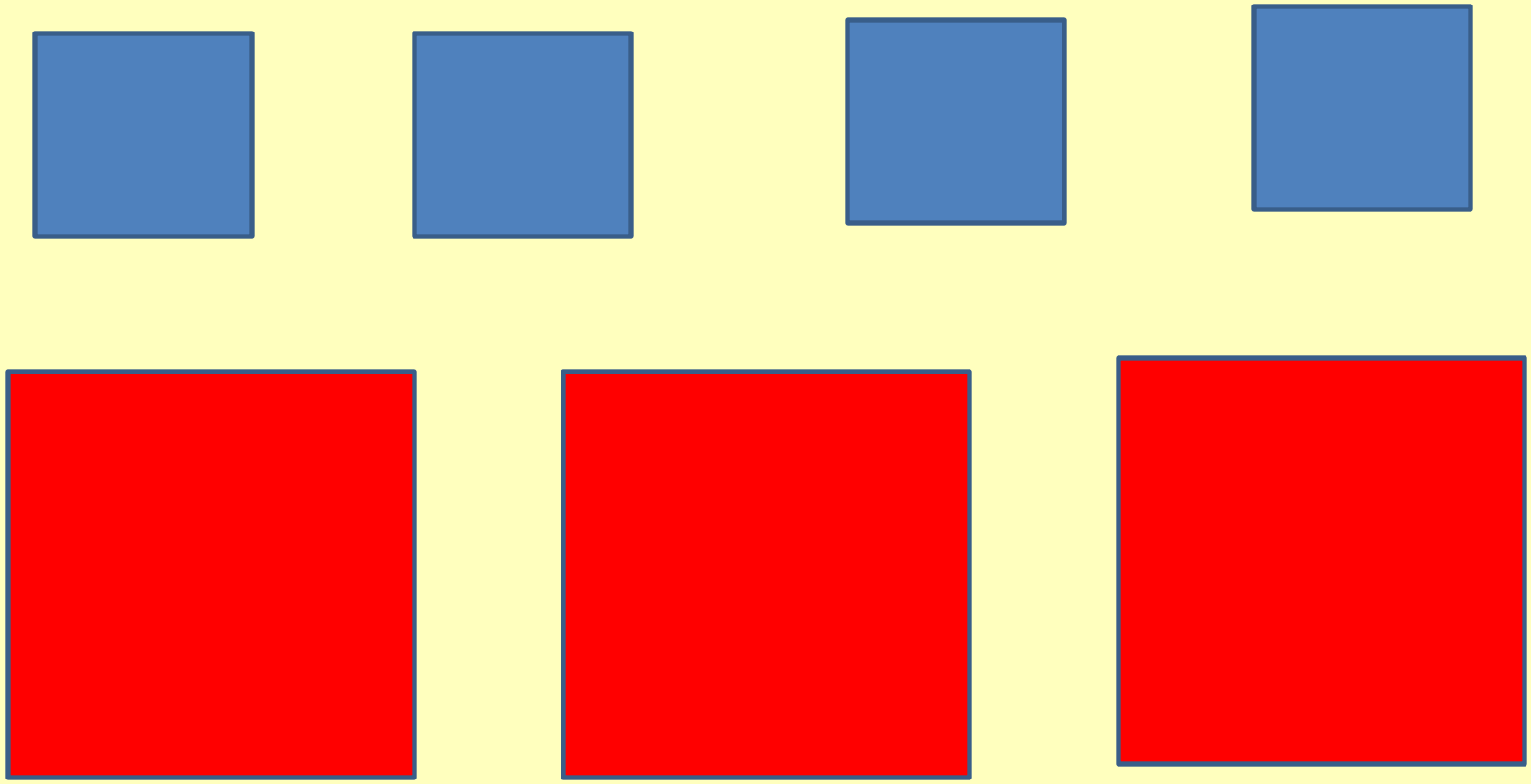

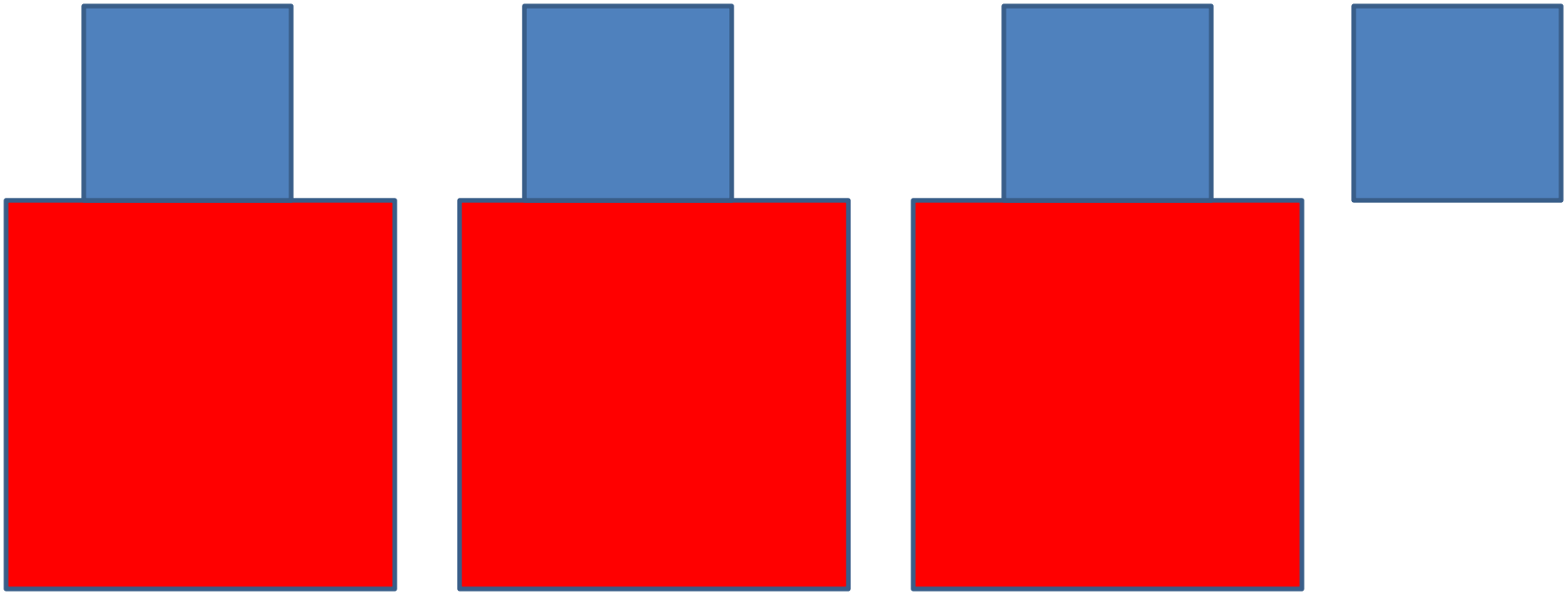

- Докажите, что маленьких кубиков больше, а больших меньше?

- Докажите, что маленьких кубиков больше, а больших меньше?

- **ВЫВОД:(нужно поставить на каждый большой кубик один маленький. Без пары останется маленький кубик, значит маленьких кубиков больше, а больших кубиков меньше.)**

Самостоятельная работа

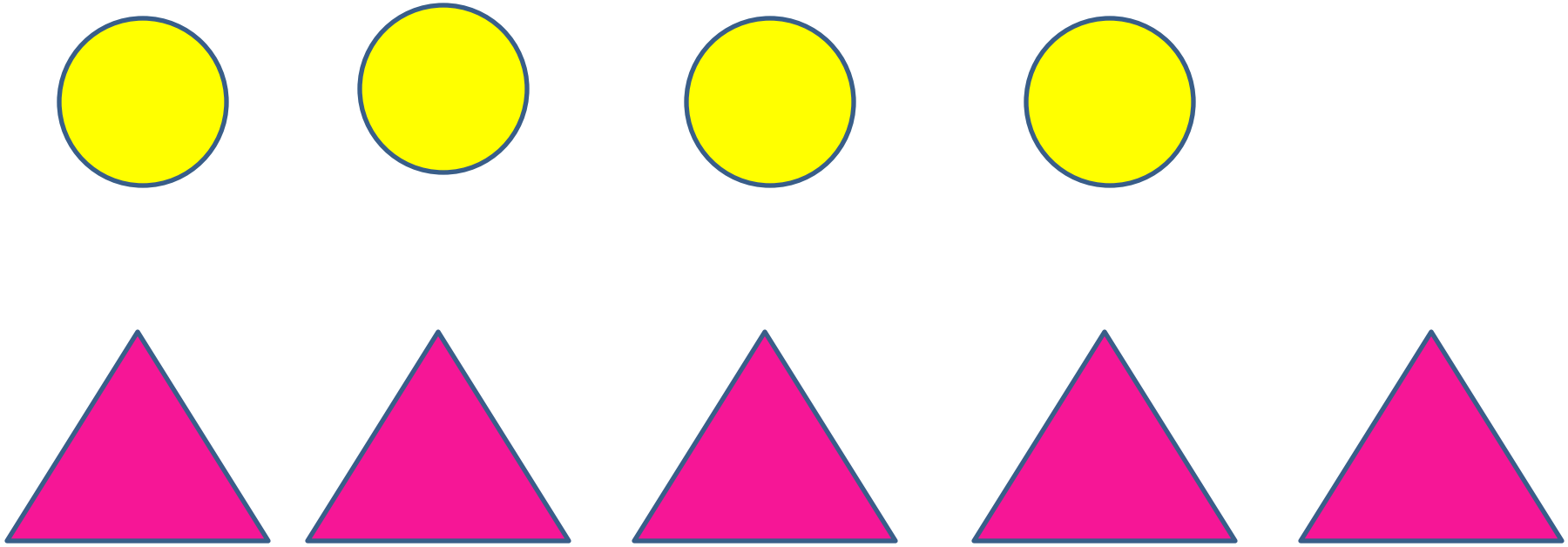

Физминутка

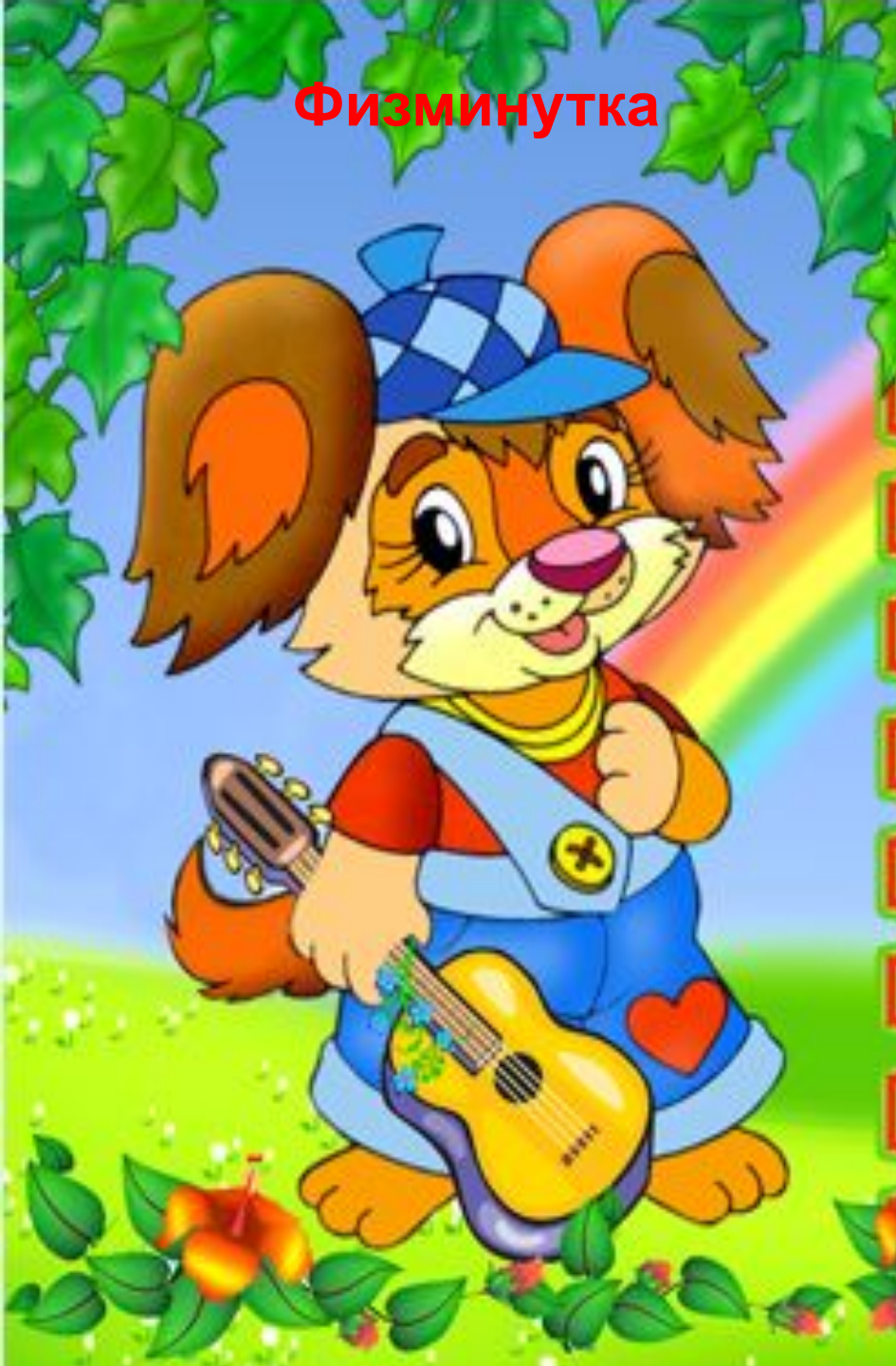

Для разминки из-за парт
Поднимаемся. На старт!
Бег на месте. Веселей
И быстрей, быстрей, быстрей!
Делаем вперёд наклоны –
Раз – два – три – четыре – пять.
Мельницу руками крутим,
Чтобы плечики размять.
Начинаем приседать -
Раз – два – три – четыре – пять.
А потом прыжки на месте,
Выше прыгаем все вместе.
Руки к солнышку потянем.
Руки в стороны растянем.
А теперь пора учиться.
Да прилежно, не лениться

Закрепление изученного

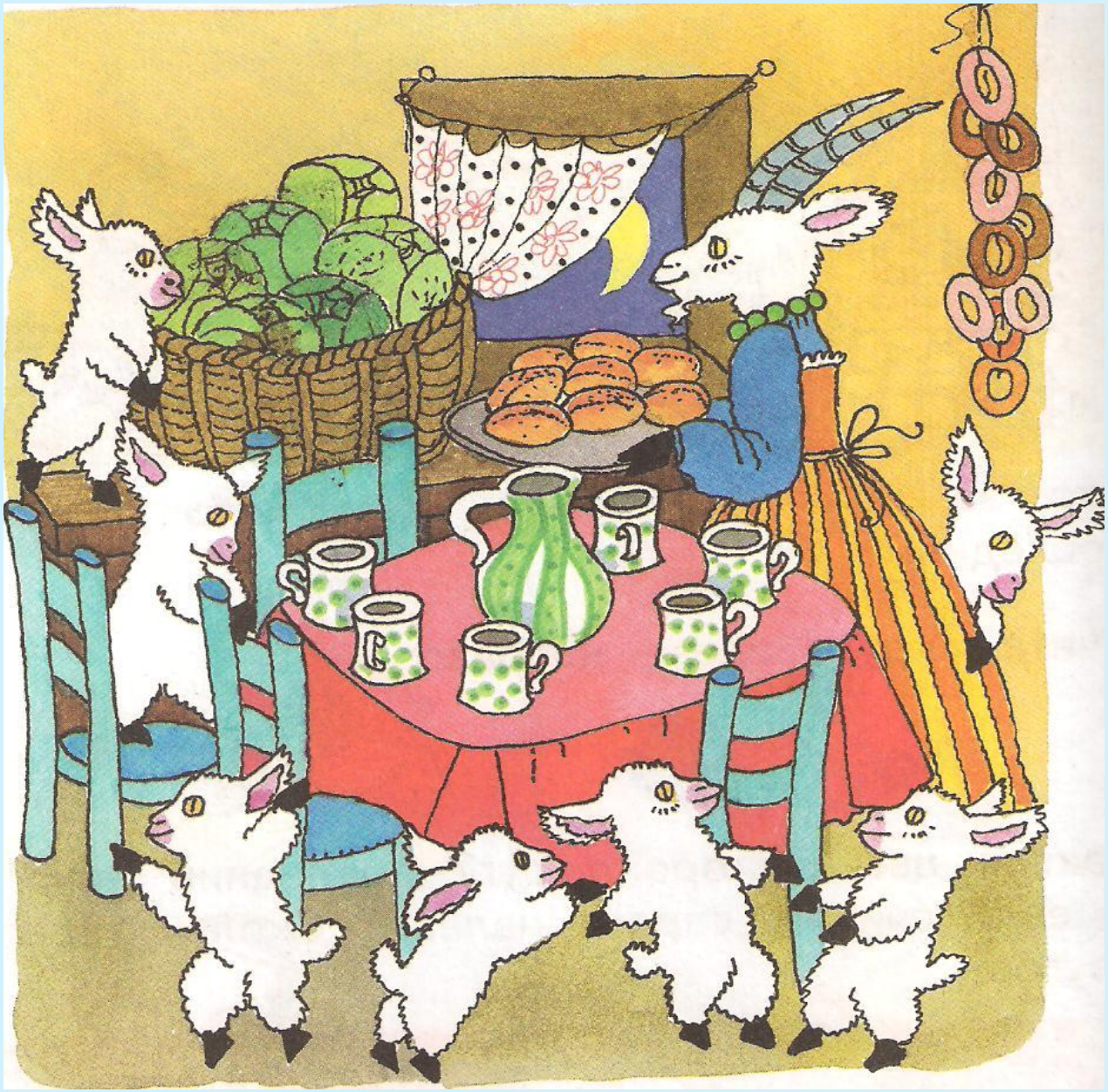

Работа в тетради

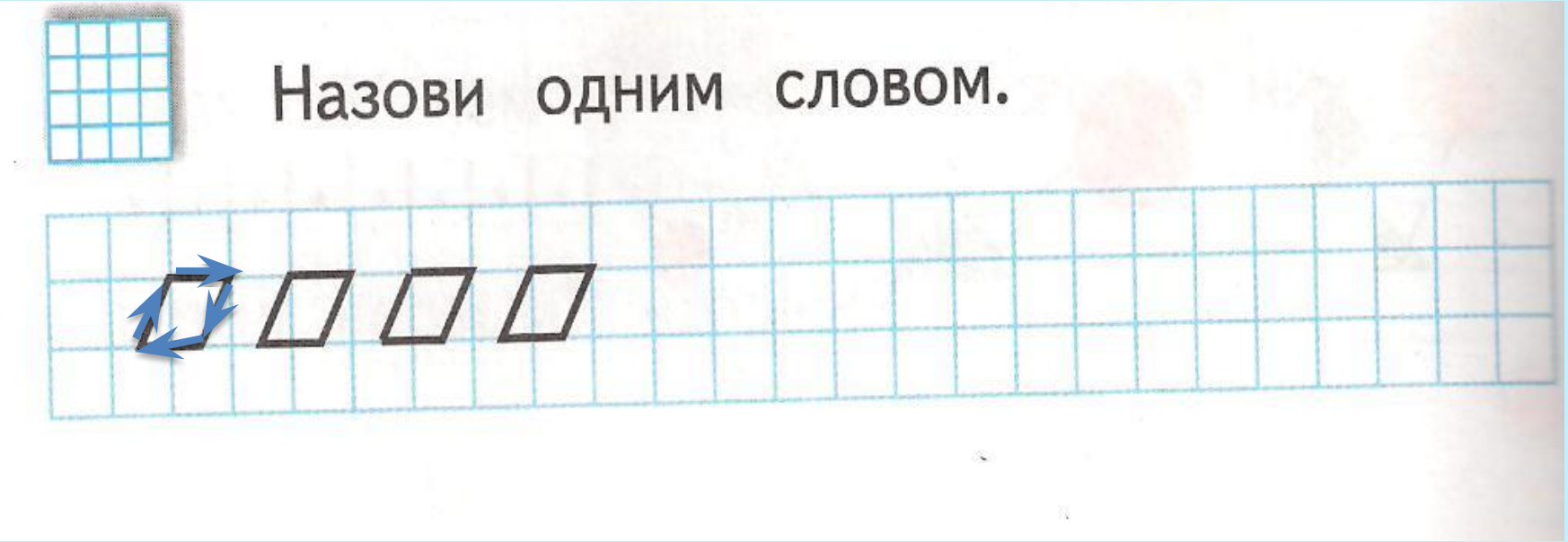

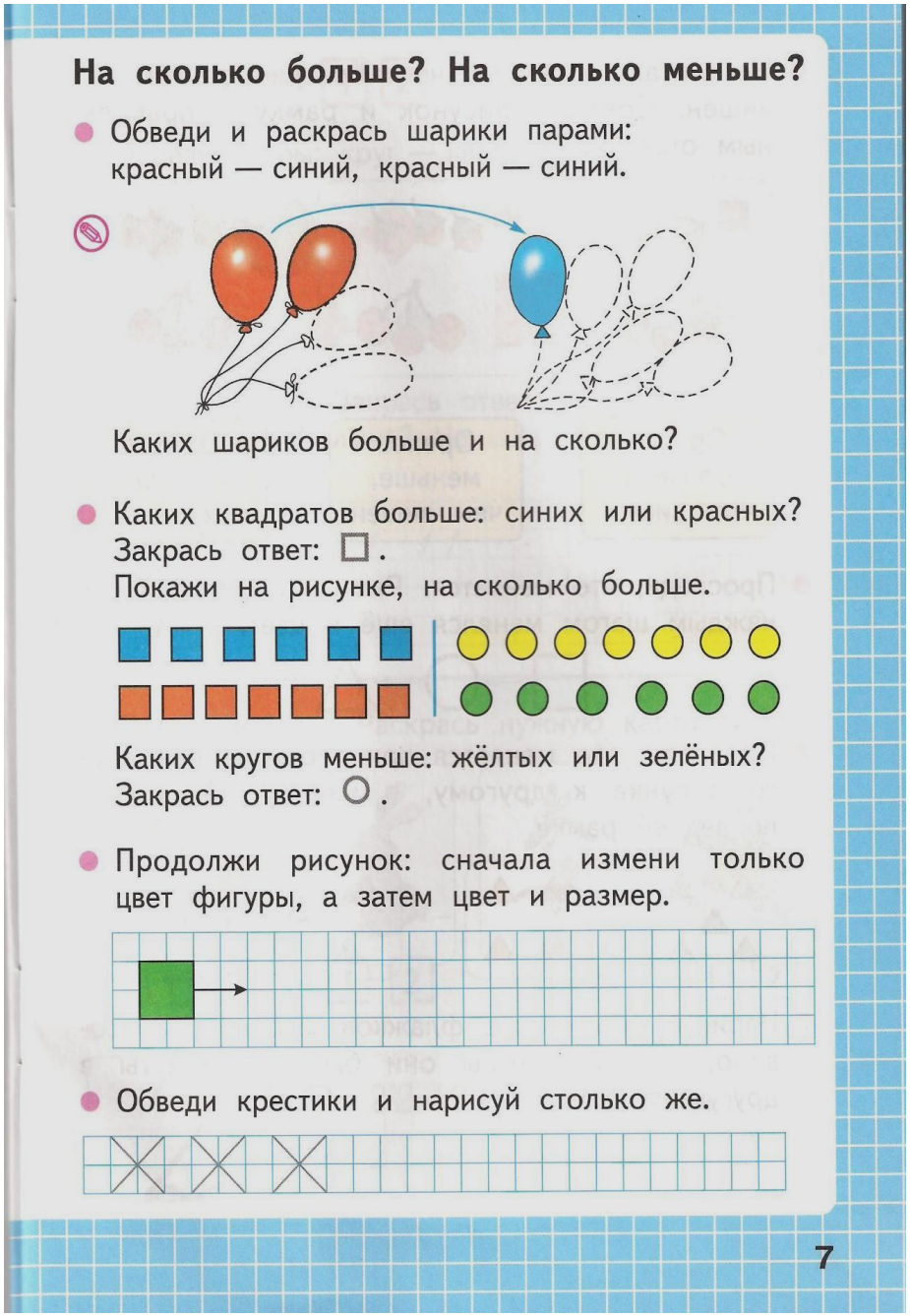

На сколько больше? На сколько меньше?

- Обведи и раскрась шарики парами: красный — синий, красный — синий.

Каких шариков больше и на сколько?

- Каких квадратов больше: синих или красных? Закрась ответ: □.
Покажи на рисунке, на сколько больше.

Каких кругов меньше: жёлтых или зелёных? Закрась ответ: ○.

- Продолжи рисунок: сначала измени только цвет фигуры, а затем цвет и размер.

- Обведи крестики и нарисуй столько же.

7

Работа в тетради на печатной основе с.7

Итог урока

- Урок понравился?

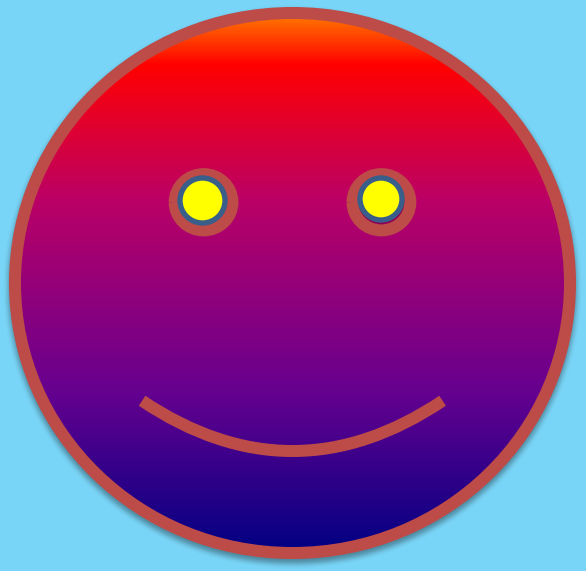