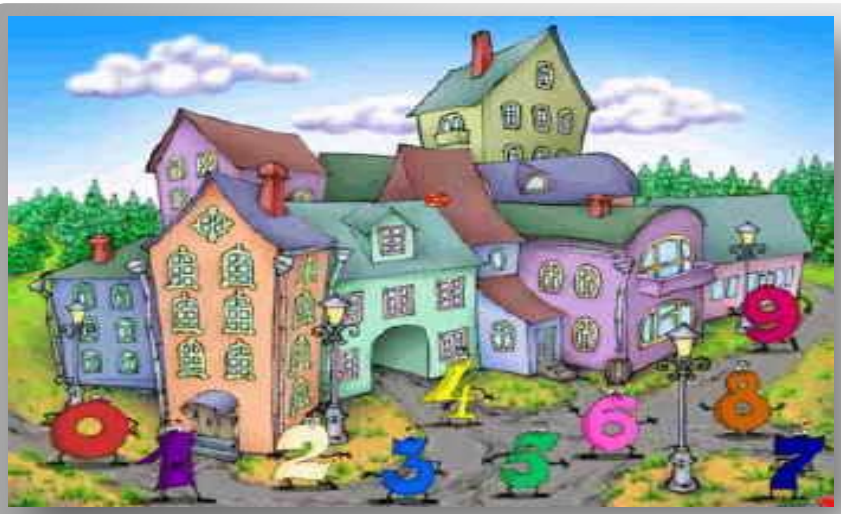

Путешествие по Стране Математике

Урок математики в 1 Е классе
Учитель начальных классов:
Калашник Наталья Аркадьевна

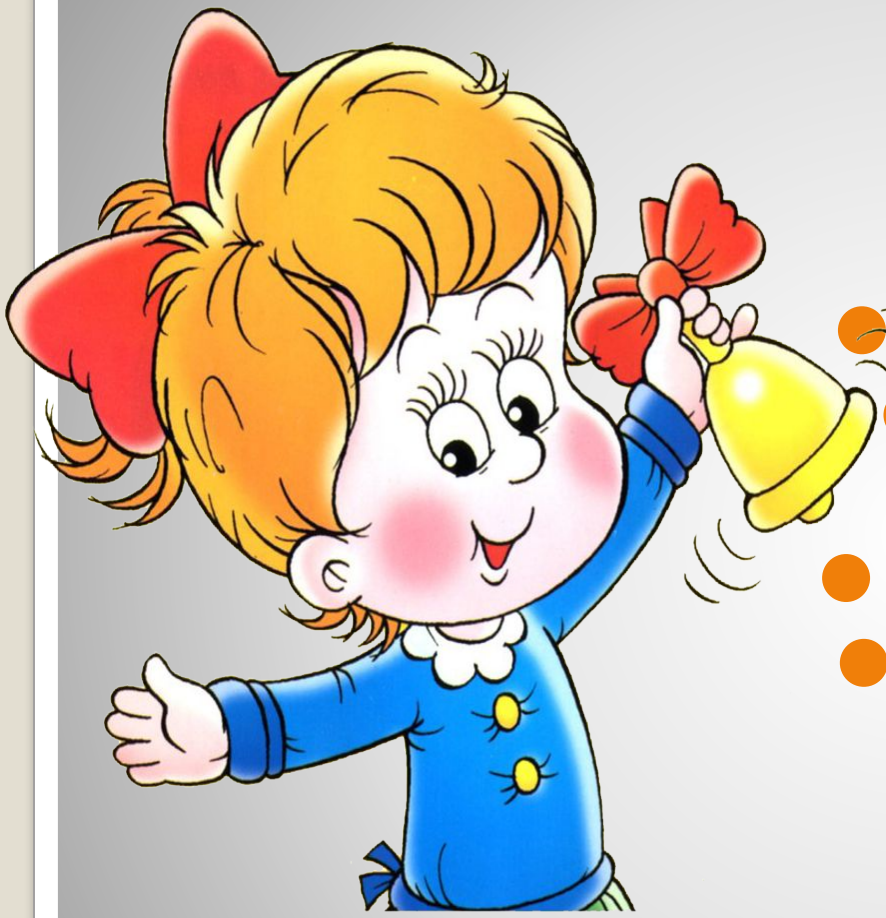

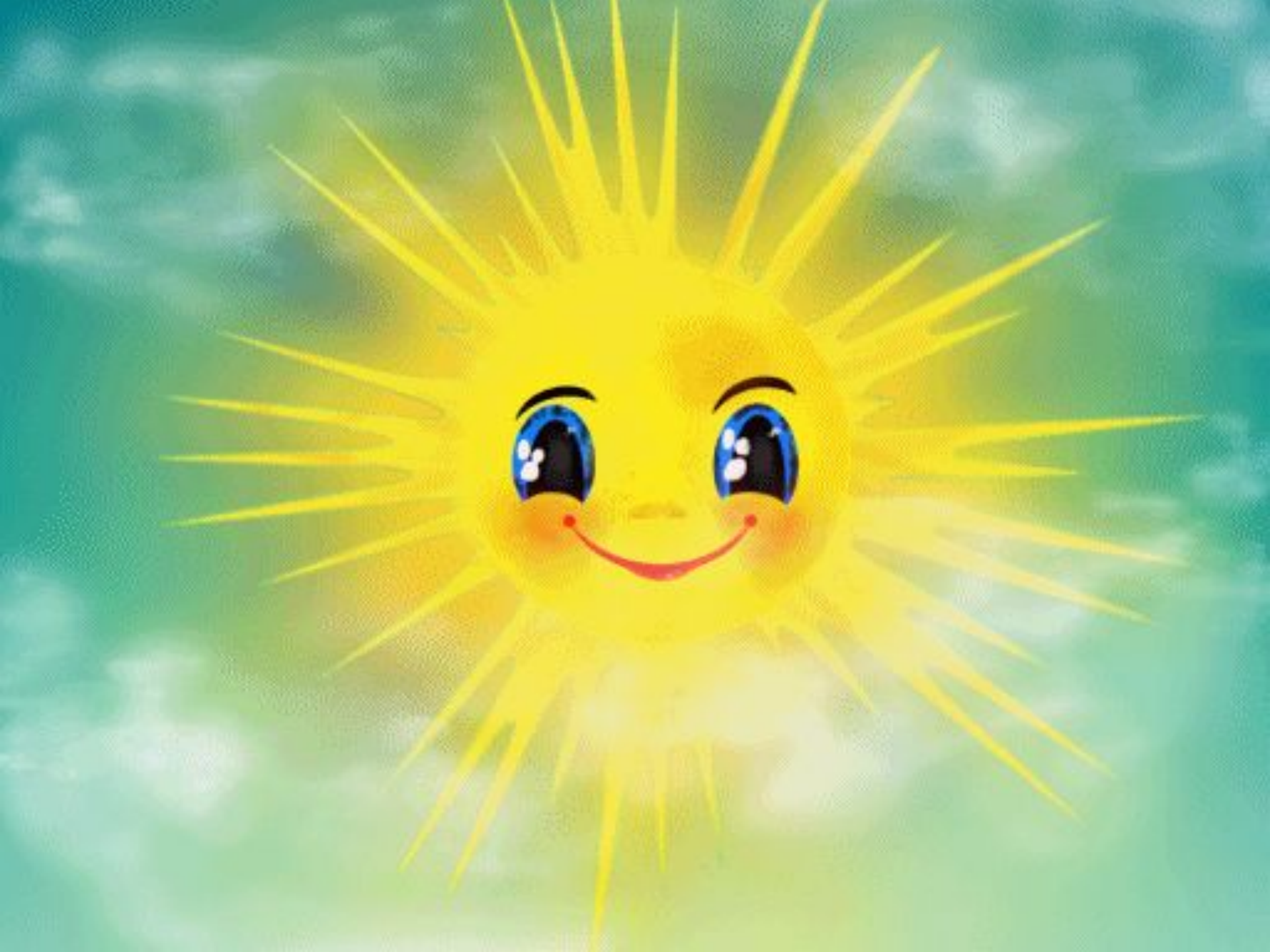

- Прозвенел уже звонок
- Начинается урок.
- Куда мы с вами попадём
- Узнаете вы скоро.
- В стране далёкой мы найдём
- Помощников весёлых.

Путешествие в Волшебный город

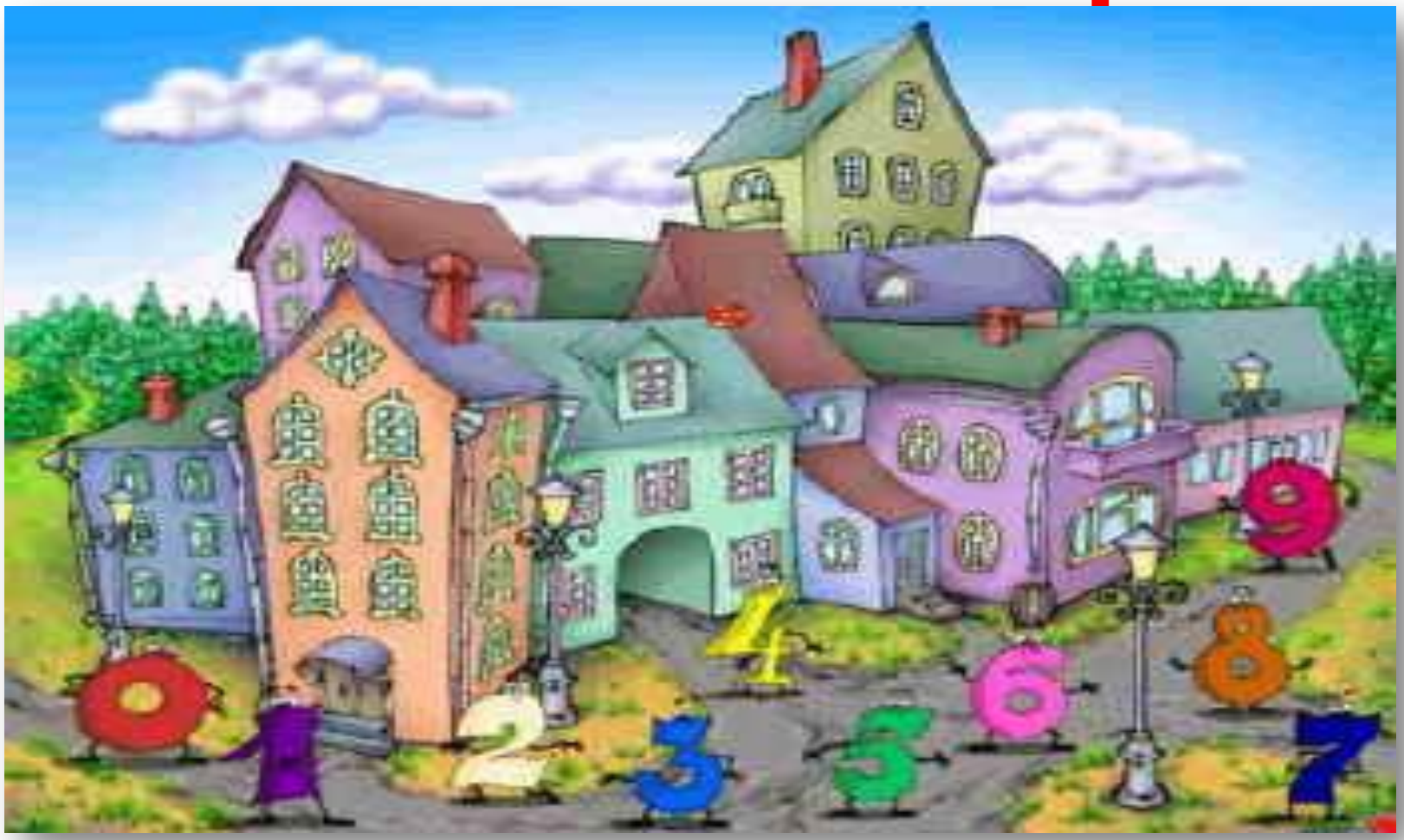

По числовой дорожке

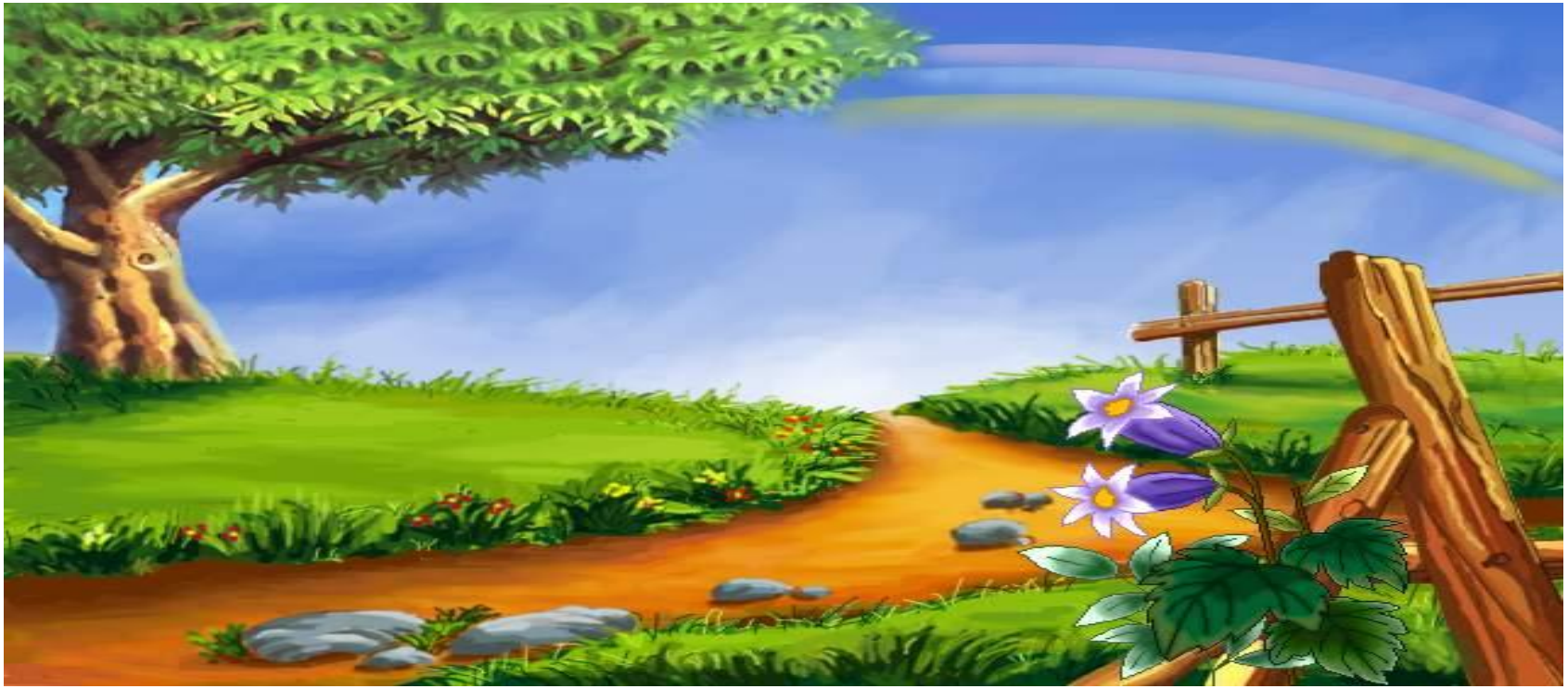

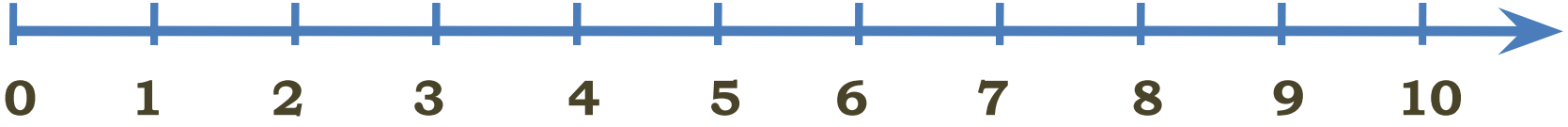

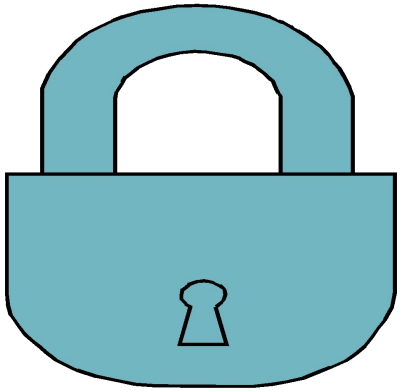

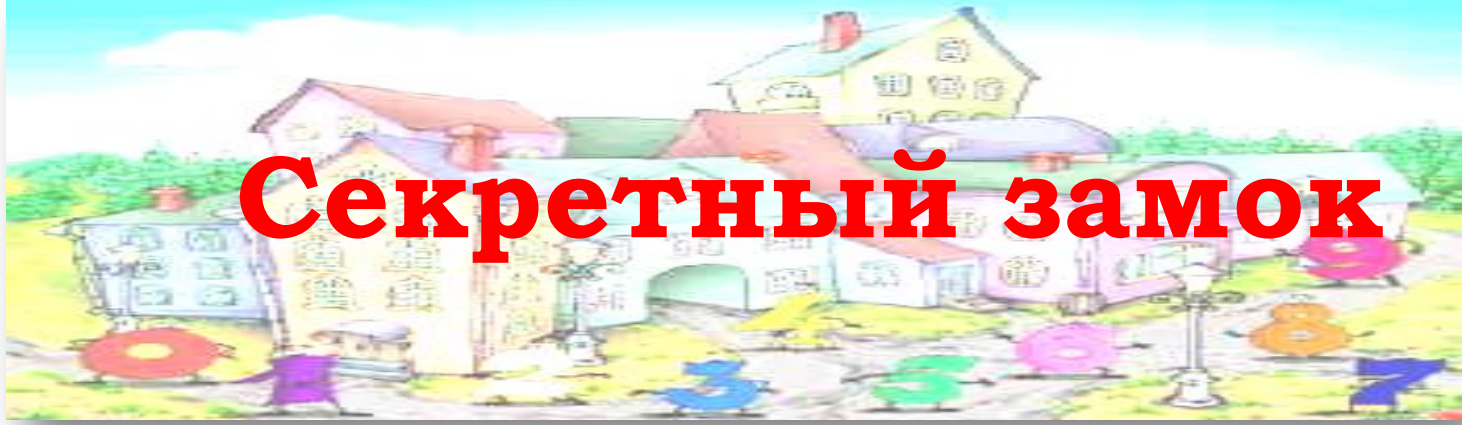

Секретный замок

1 - У	9 - Х	5 - П	7 - Е	3 – С

4 – 3= 1

6 – 3= 3

7 – 2= 5

10– 1= 9

9 – 2= 7

У С П Е Х

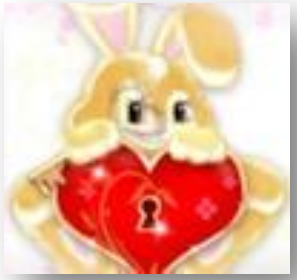

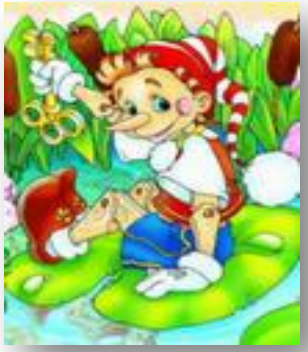

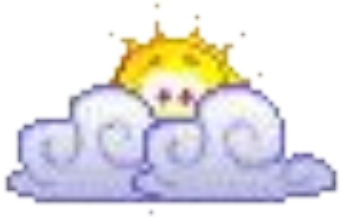

Успех – удача в достижении чего – либо.

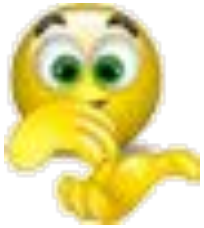

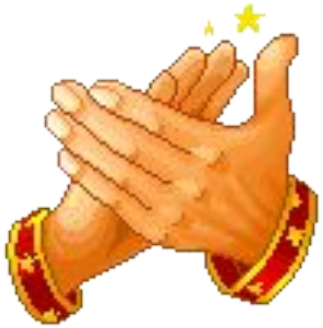

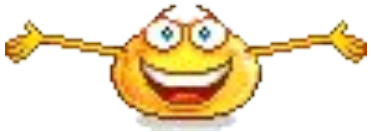

Желаю вам успеха на уроке!

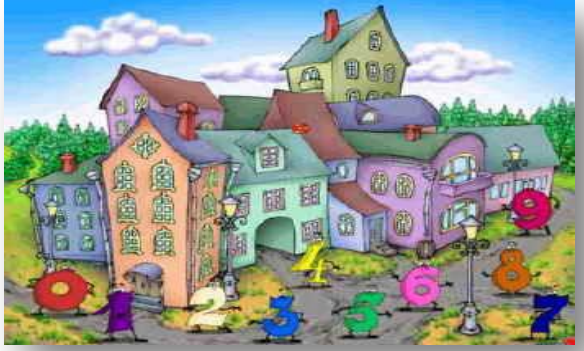

На улицах города…

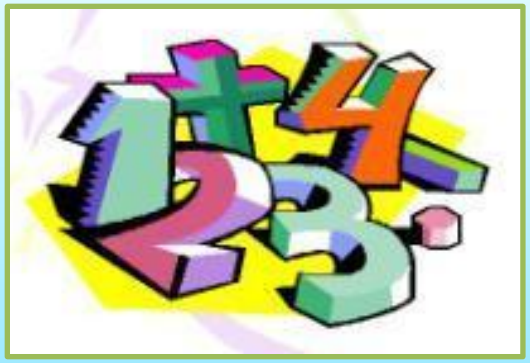

7	
4	3
5	2
1	6
7	0

9	
5	4
3	6
7	2
1	8

8	
4	4
5	3
2	6
7	1

Цифры – акробаты

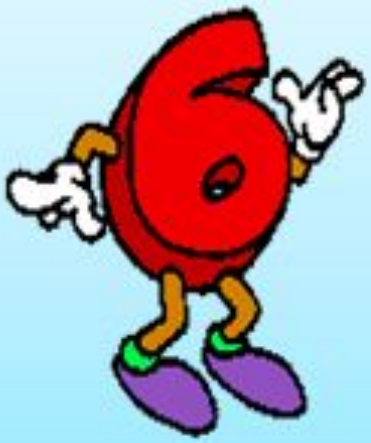

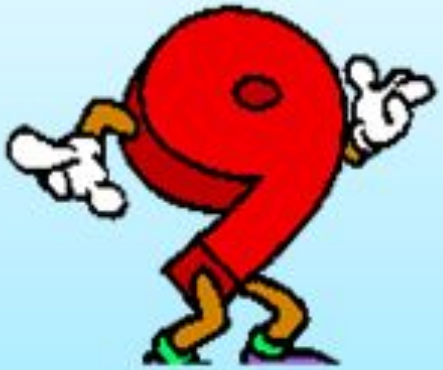

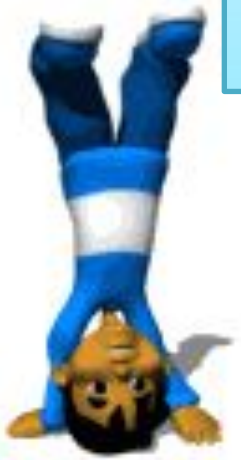

0 8

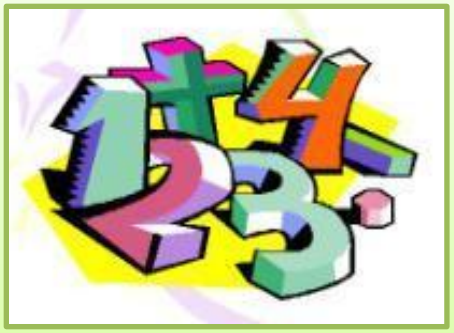

Числа - хитрецы

Р1а

РОДИНА

7 я

СЕМЬЯ

Задачи в стихах

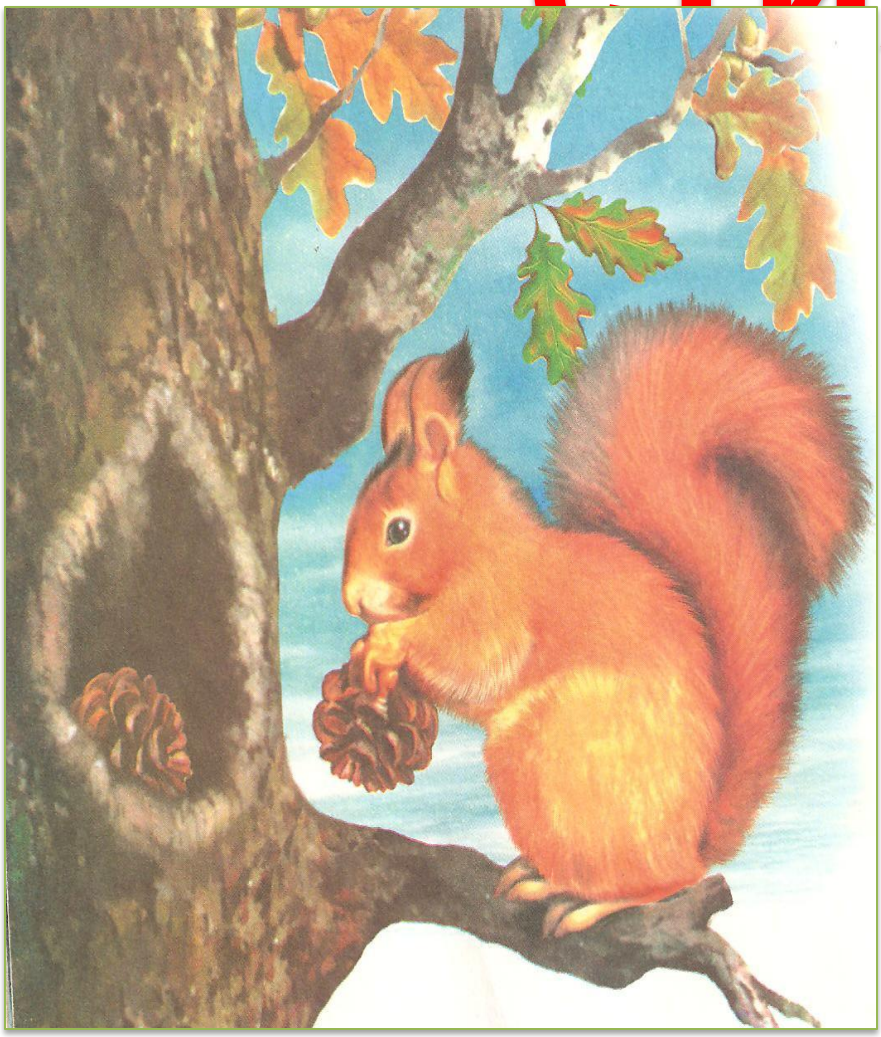

Решение:

10-1-1-1=7

Подогрела чайка чайник
Пригласила девять чаек:
«Приходите все на чай!»
Сколько чаек, отвечай?

10

На берёзе 3 синички
Продавали рукавички.
Прилетело ещё 5,
Сколько будут продавать?

8

На подстилке 2 птенца,
Два пушистых близнеца.
И ещё готовы 5 из скорлупок вылезать.
Сколько станет птиц в гнезде, помогите мне.

7

Стала курица считать маленьких цыплят:
Жёлтых 5 и чёрных 5,
Сколько вместе - не понять?

10

Фея Математика

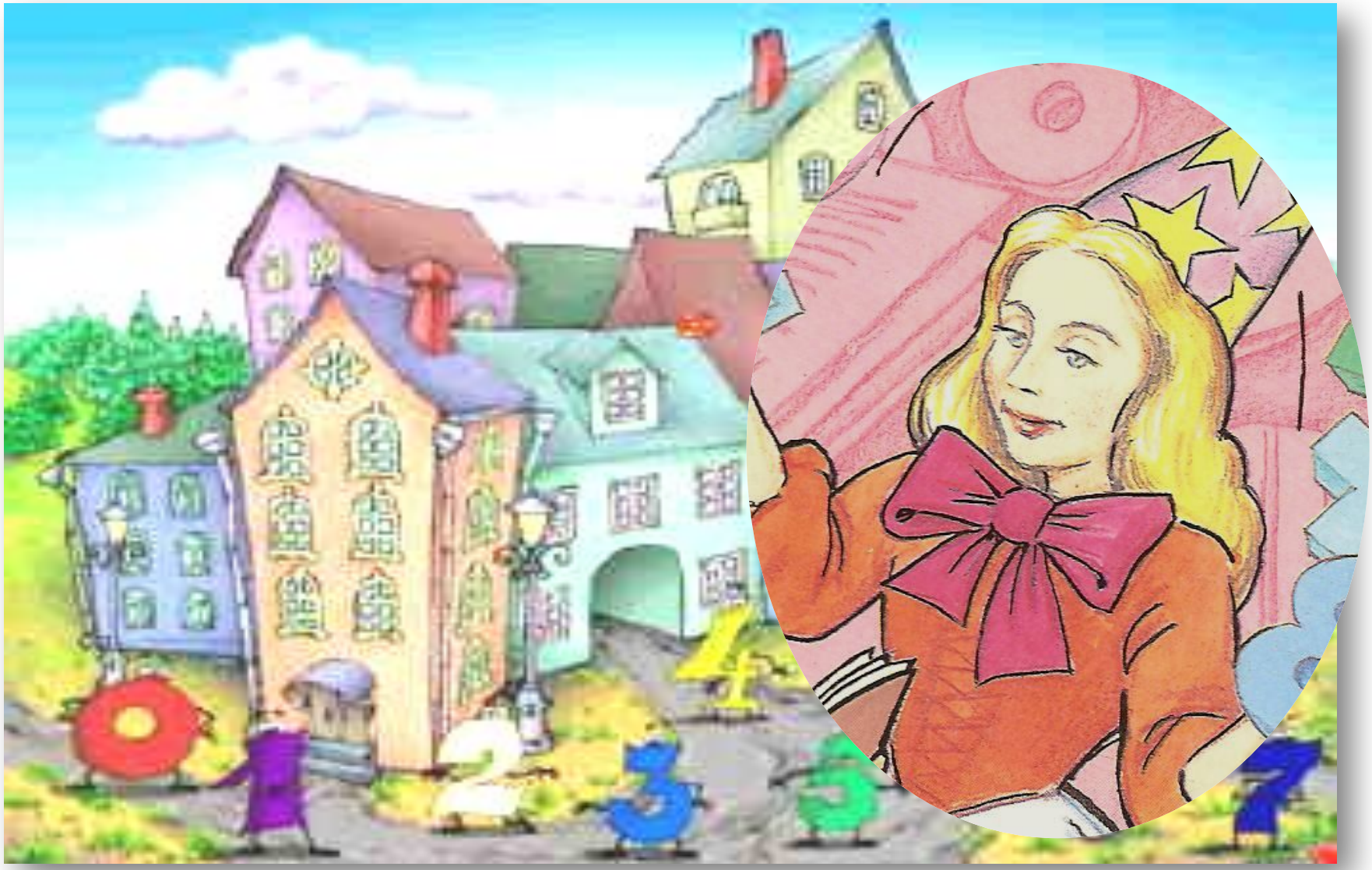

5 + 2 - 4 + 6 = 9

4 - 3 + 7 - 2 = 6

9 + 1 - 5 + 3 = 8

Фея Математика

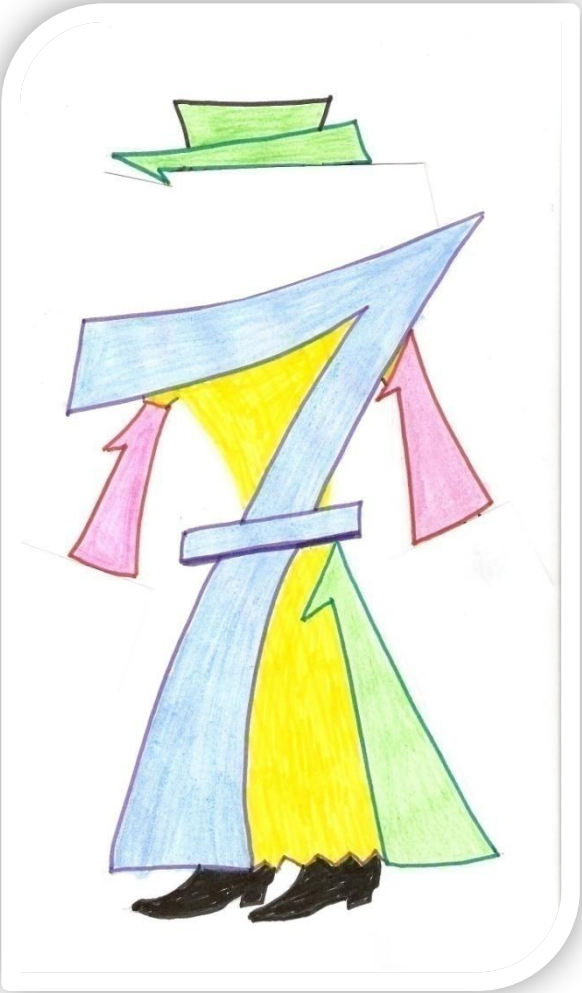

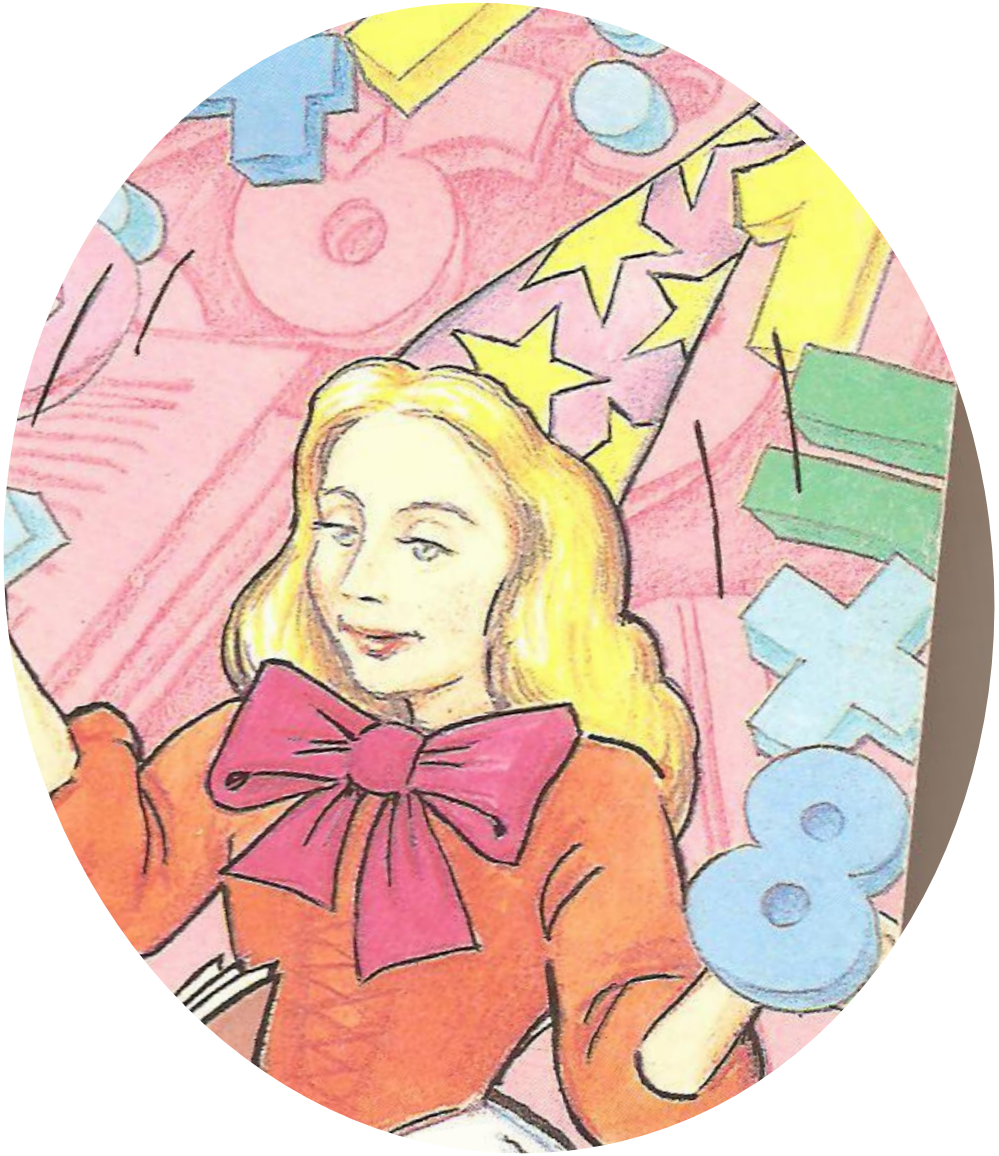

Фея Математика

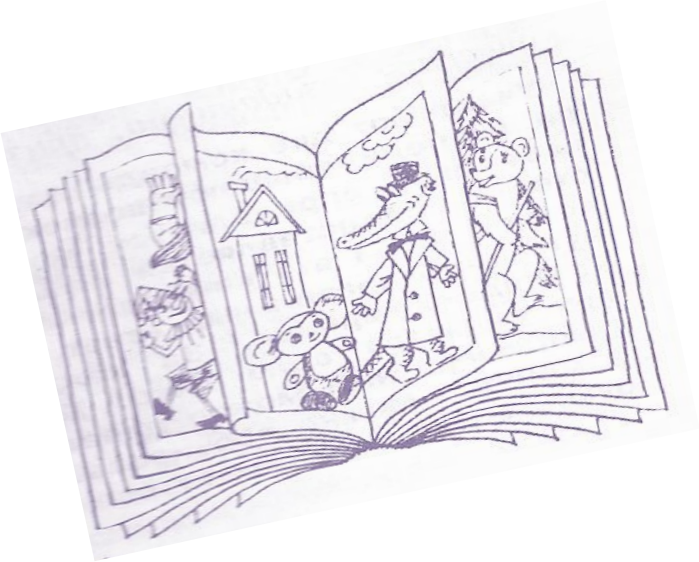

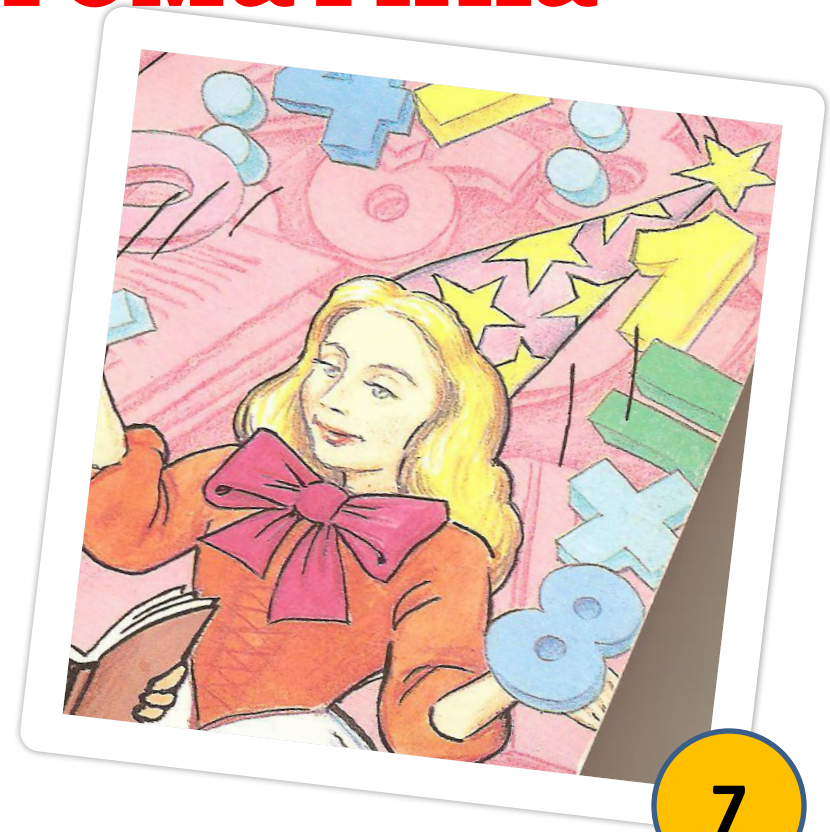

10 -

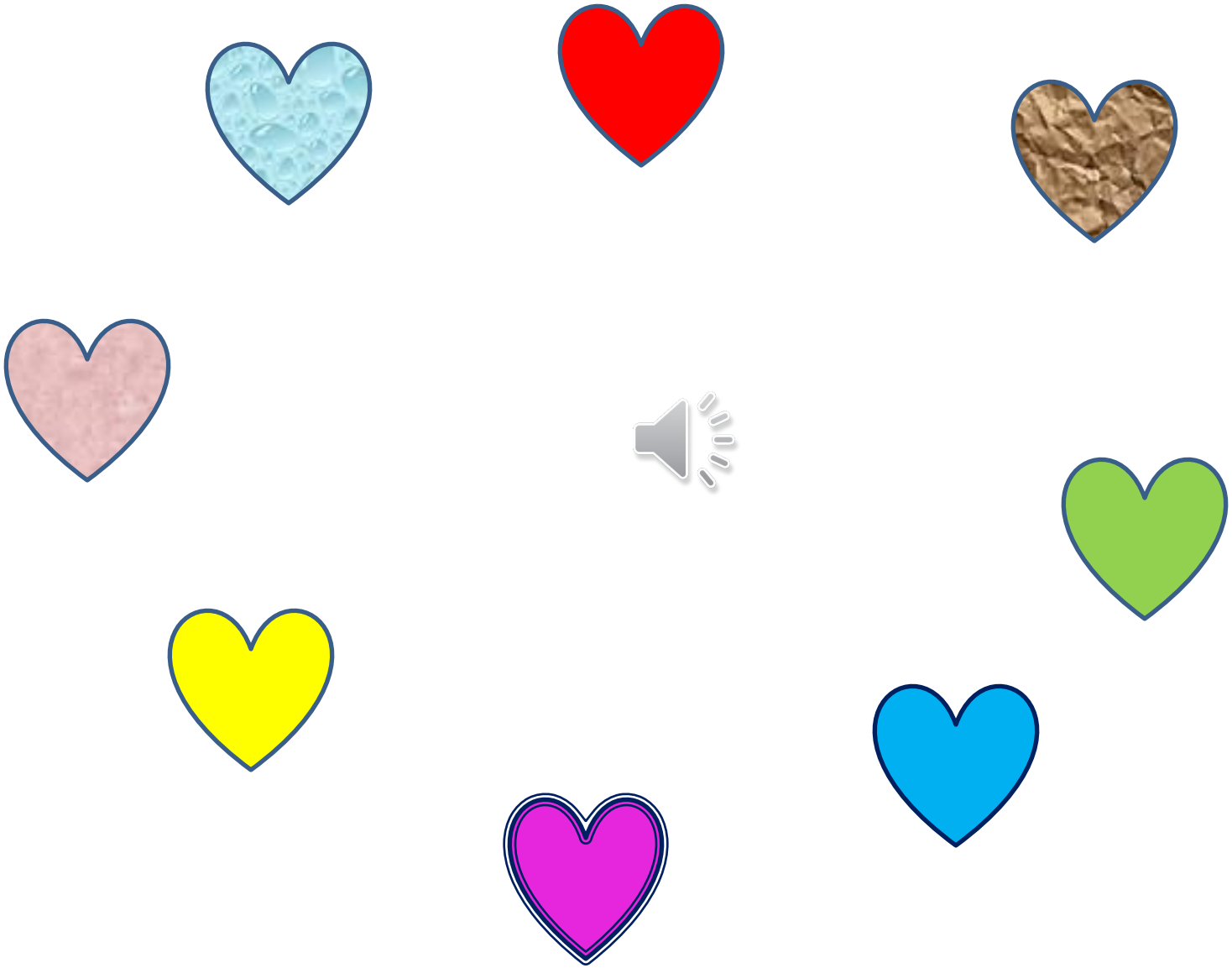

3 - 2 + 4 - 1 + 0 - 1 7

Тема урока

Задача.

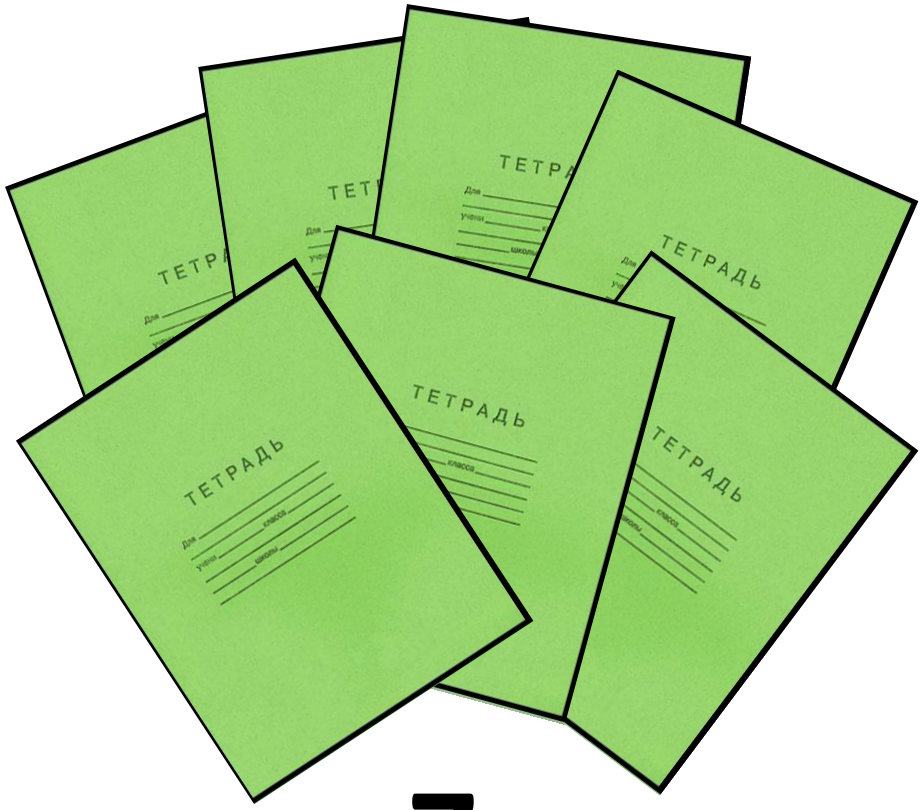

На сколько меньше?

7

>

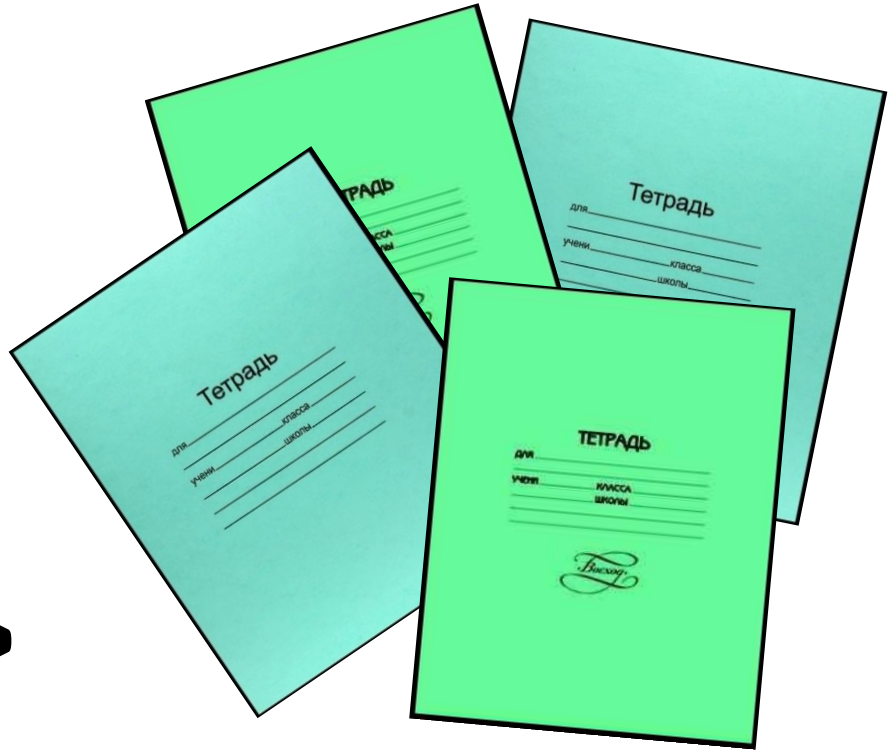

4

На сколько меньше?

7 – 4 = 3 (тт)

Ответ: на 4 тетради меньше.

Задача

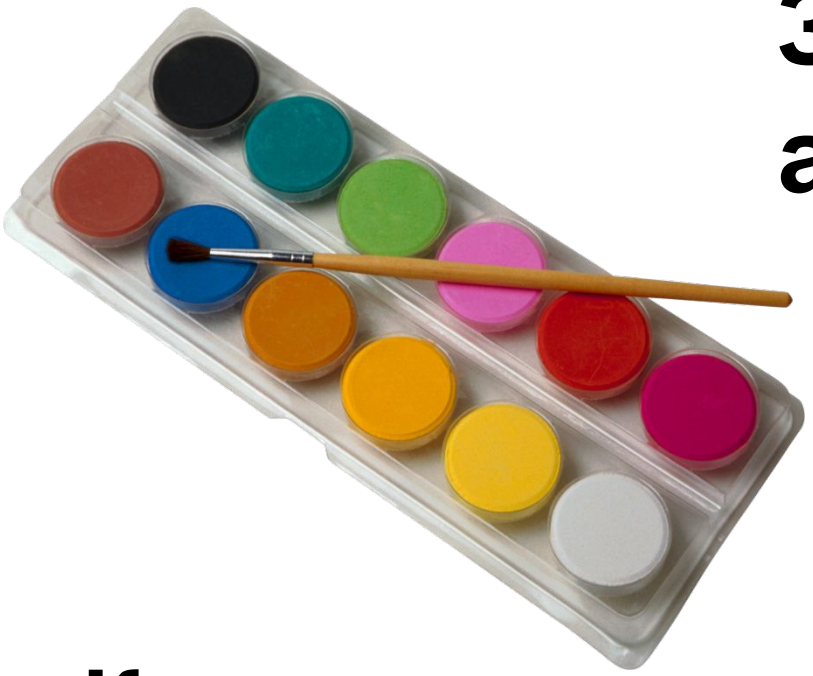

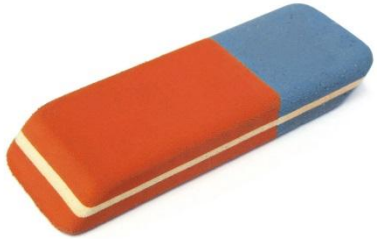

Резинок - ? на 4 меньше

Красок - 9

9 – 4 = 5 (р)

Ответ: 5 резинок.

Фея Математика

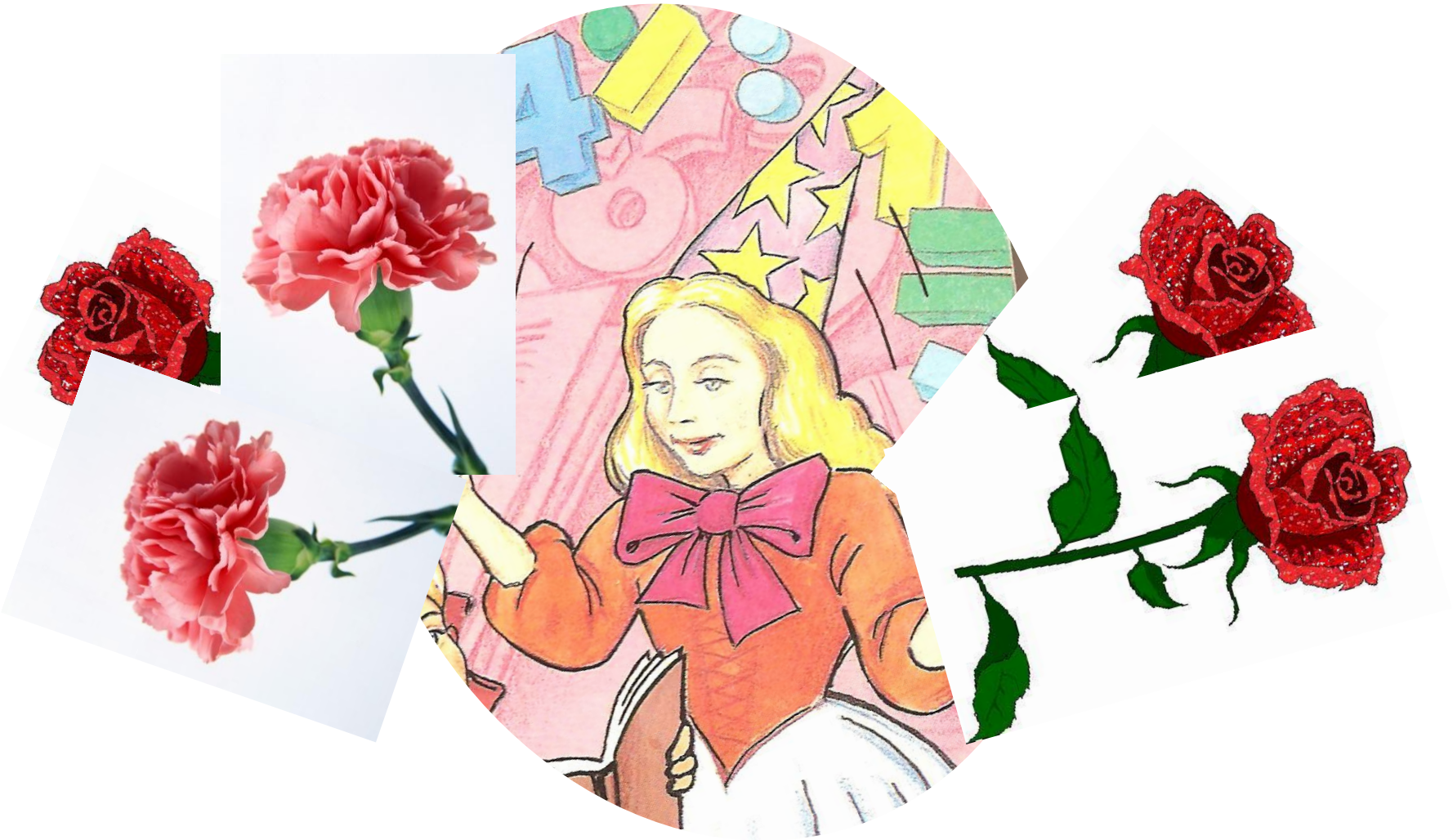

Ковер-самолет

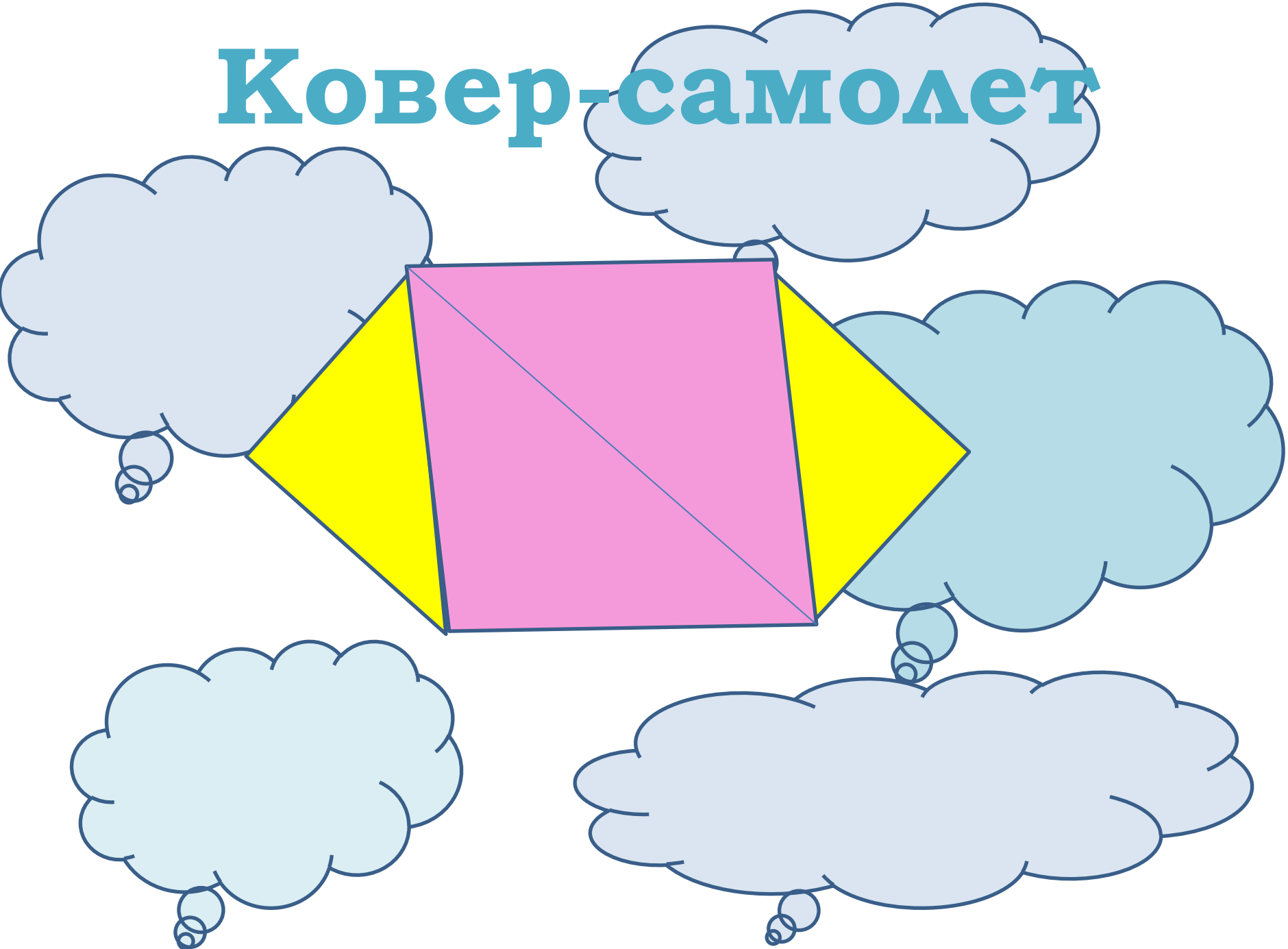

Итог урока:

- Что делали на уроке?

- Как узнать, на сколько одно число больше или меньше другого?

- Какие компоненты задачи вы знаете ?

Рефлексия

Ваше отношение к уроку:

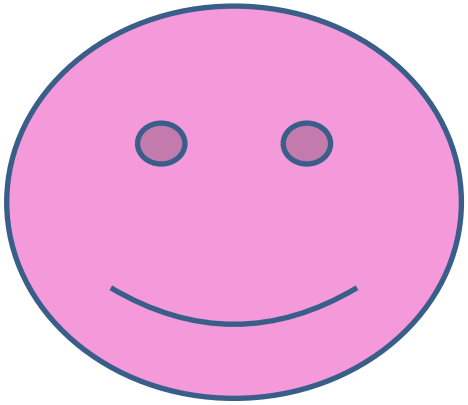

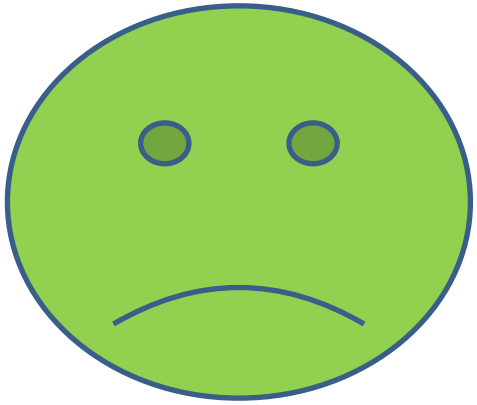

Было интересно ! **Не понравилось.**

Все понятно! **Не все понятно.**

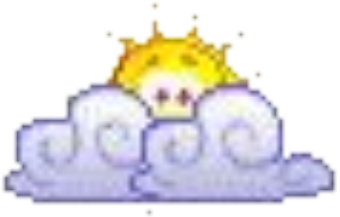

Спасибо за урок!

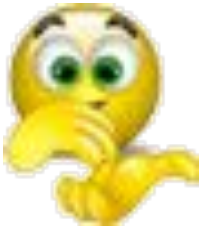

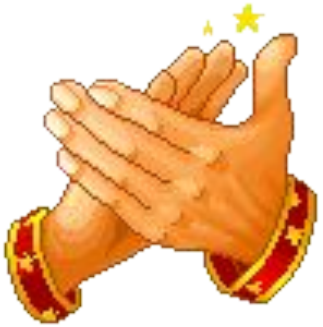

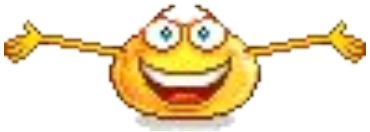