Урок математики

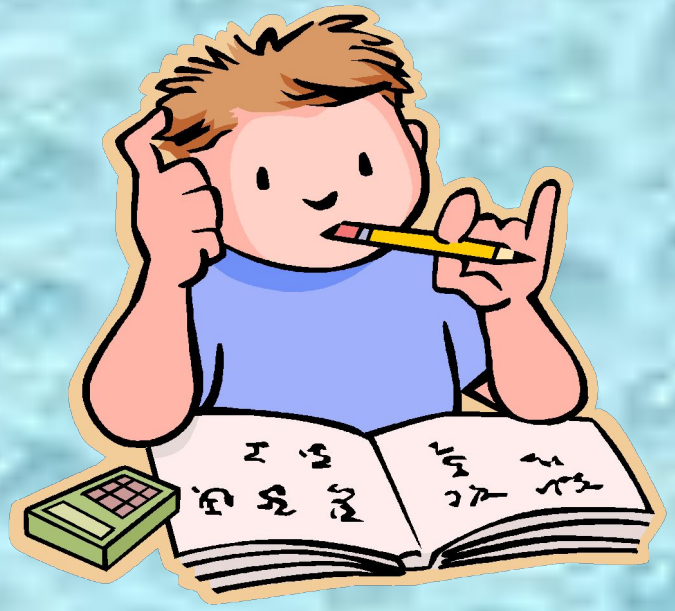

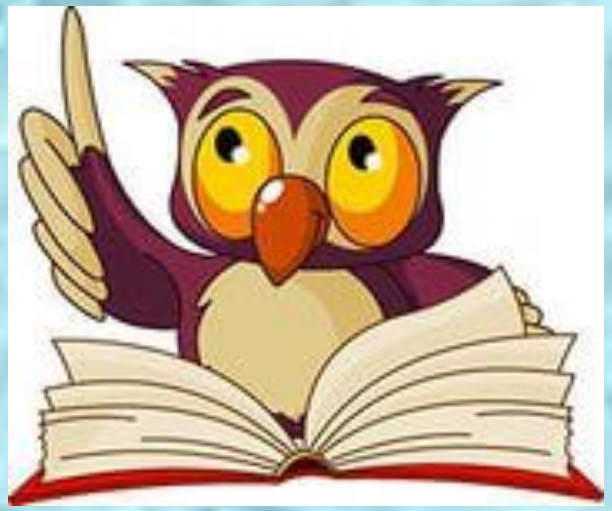

У нас необычный сегодня денёк.

Выяснить нужно, кто в классе знаток.

Мыслить, трудиться, активными быть,

Соседу помочь, о себе не забыть.

Готовы отправиться в путь?

Так вперёд!

Новый урок вас к знаниям зовёт.

Математическая разминка

Проверь!

1	2	3	4	5	6	7	8	9	10
+	-	-	+	+	+	-	+	-	+

Оцени себя!

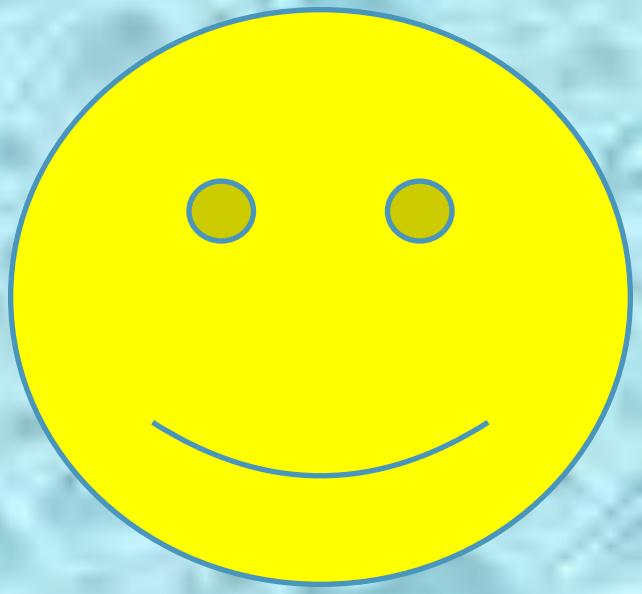

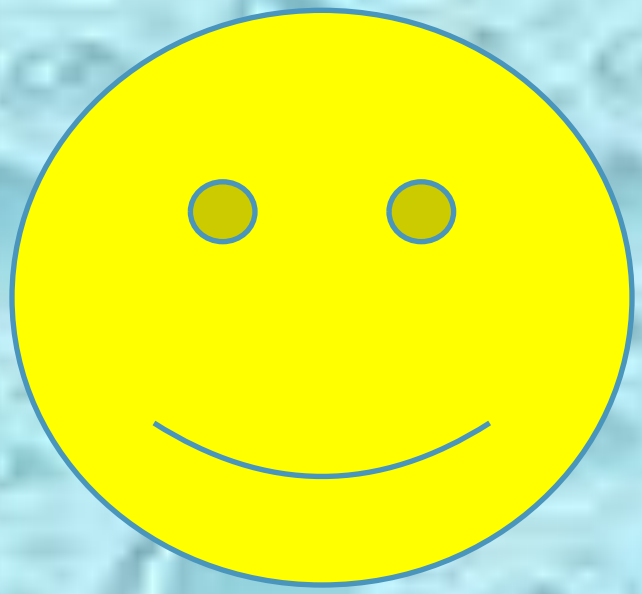

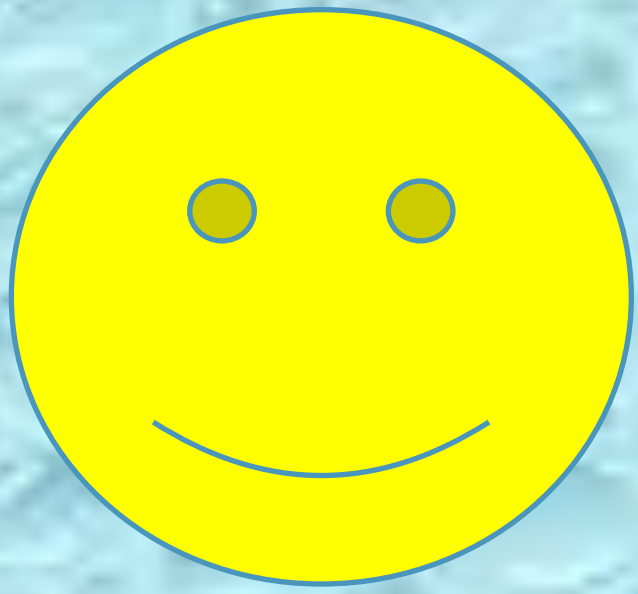

Отгадай слово.

Найди чему равен х в каждом уравнении и расположи числа в порядке возрастания.

35:х=1 (и)

х *10=10 (о)

Х*12=0 (Д)

Х:6=2 (Л)

Тема урока

ДОЛИ

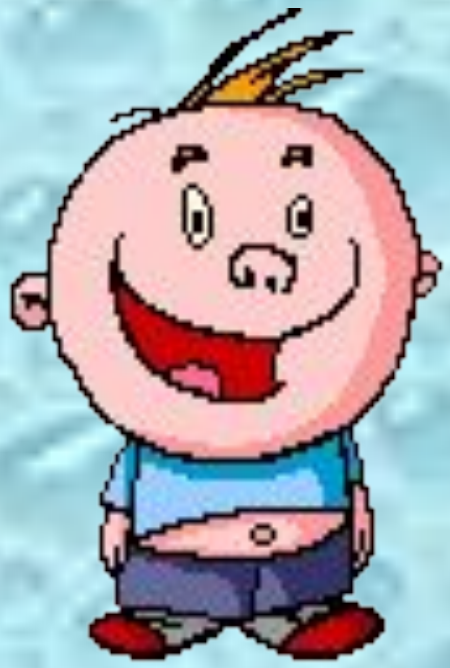

Мультфильм
«Мы делили апельсин»

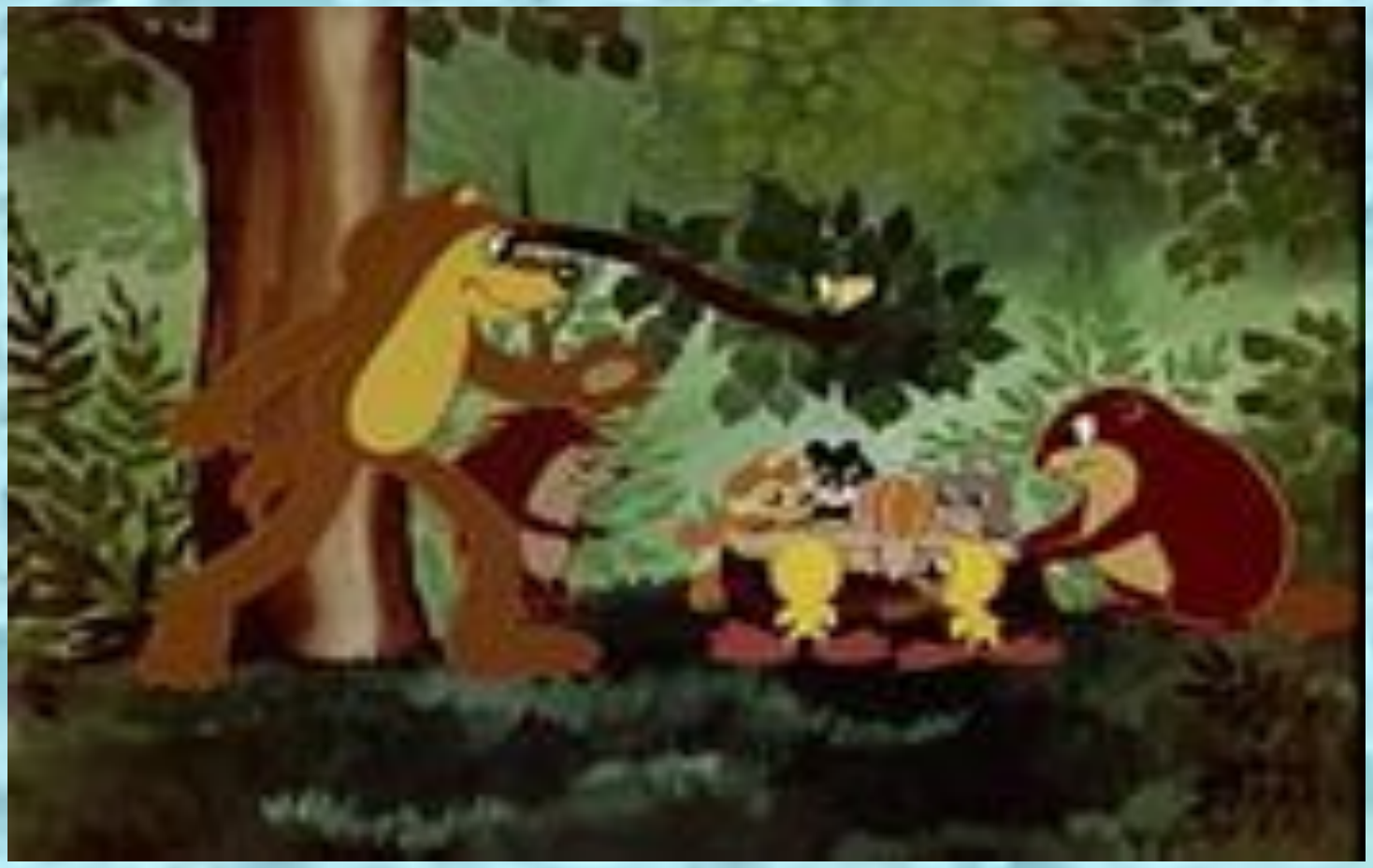

На сколько равных частей разделят сыр мыши?

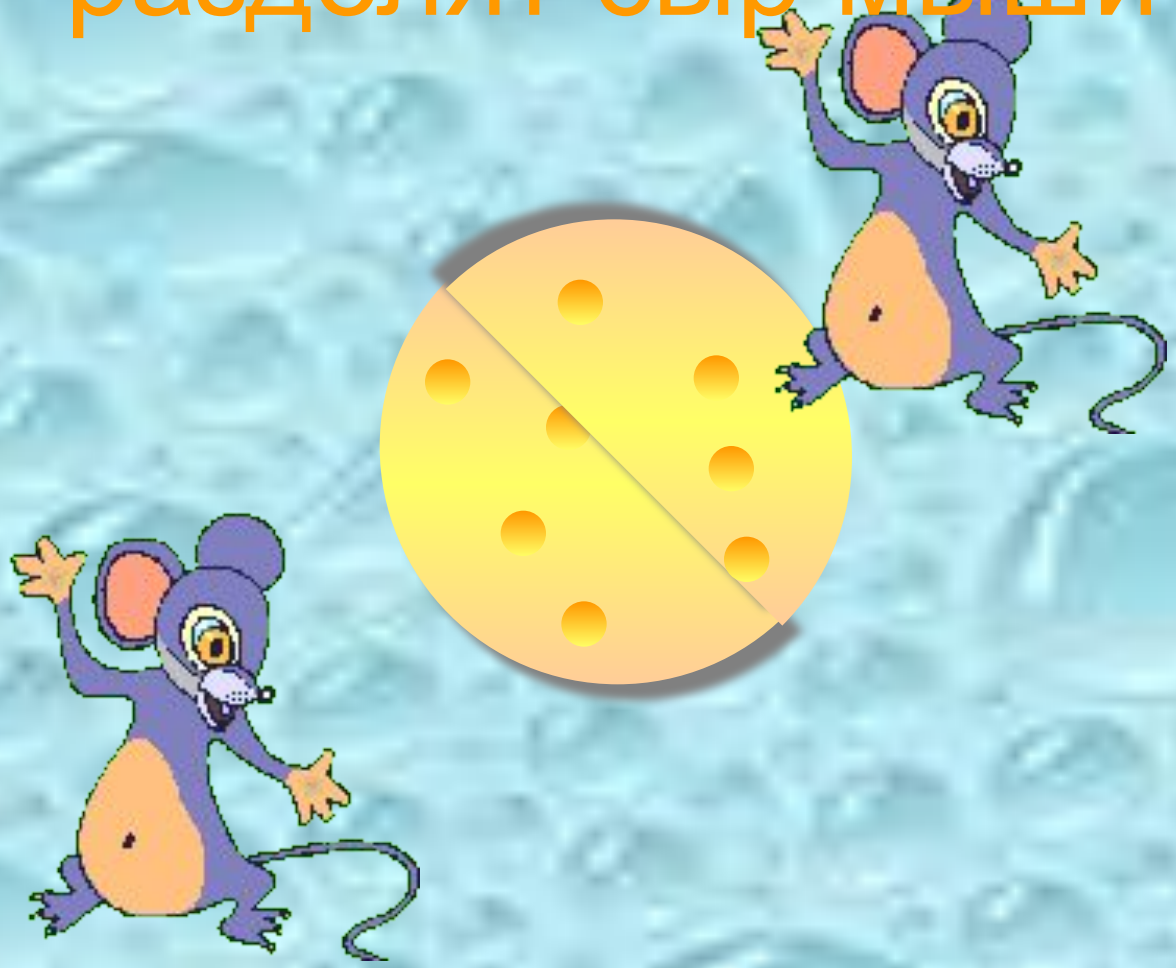

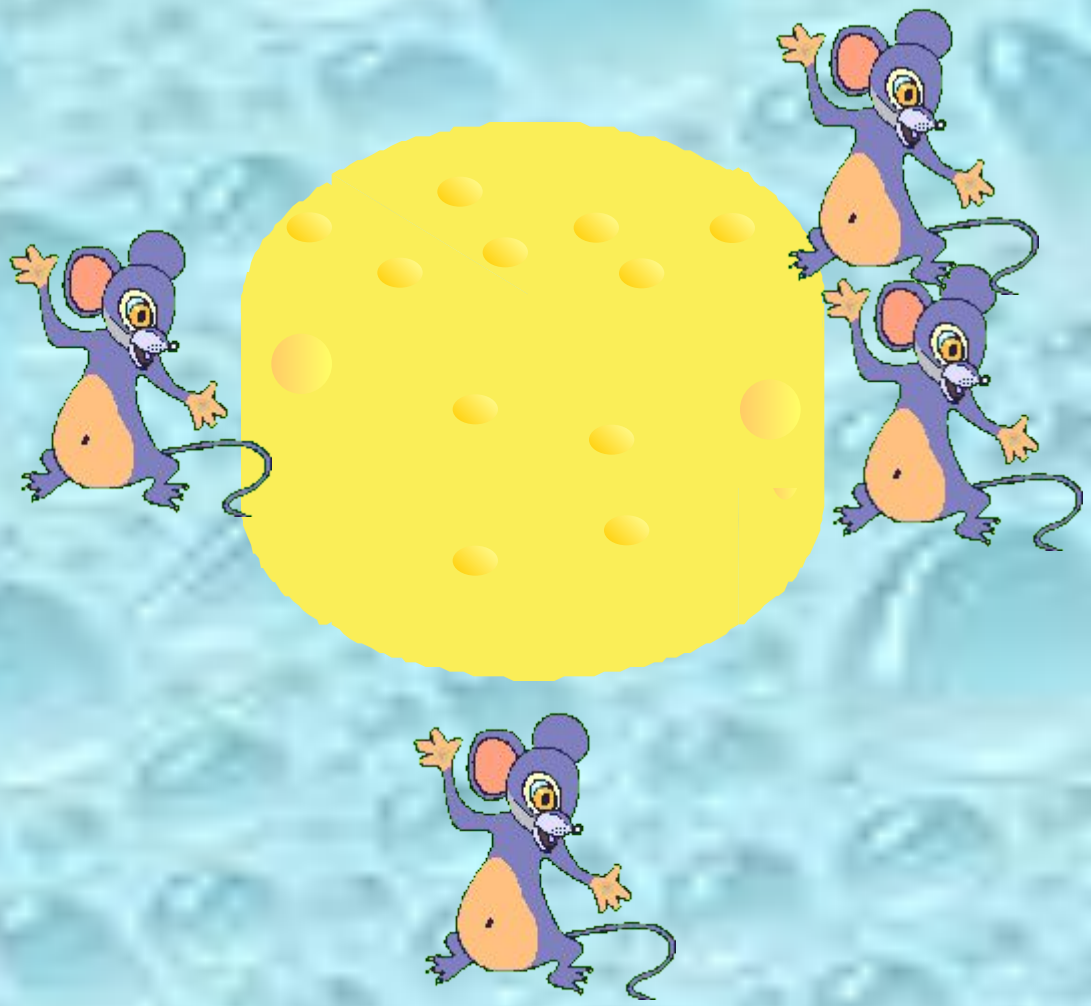

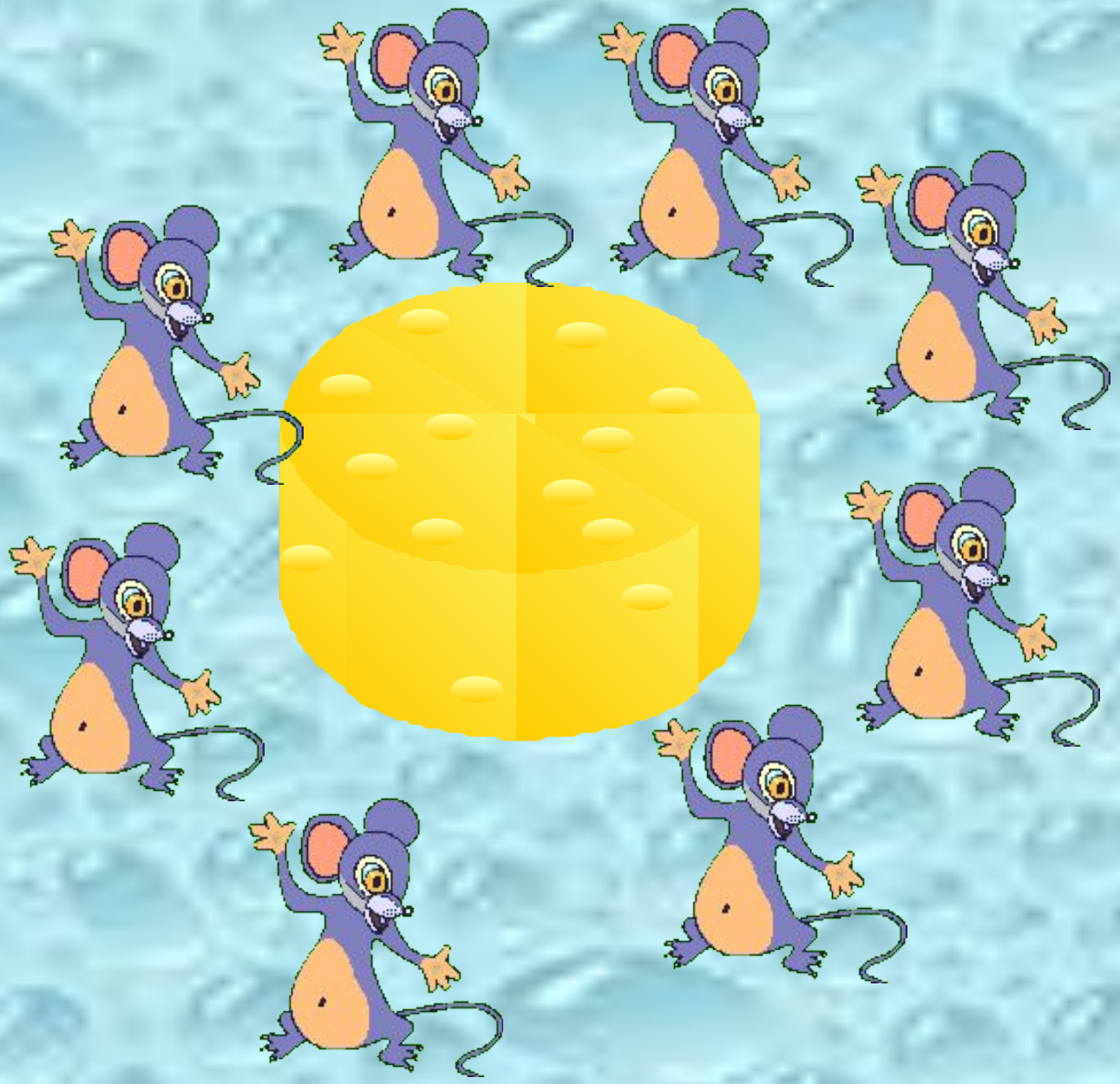

Работа по учебнику:

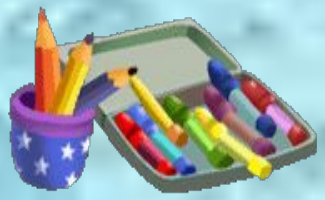

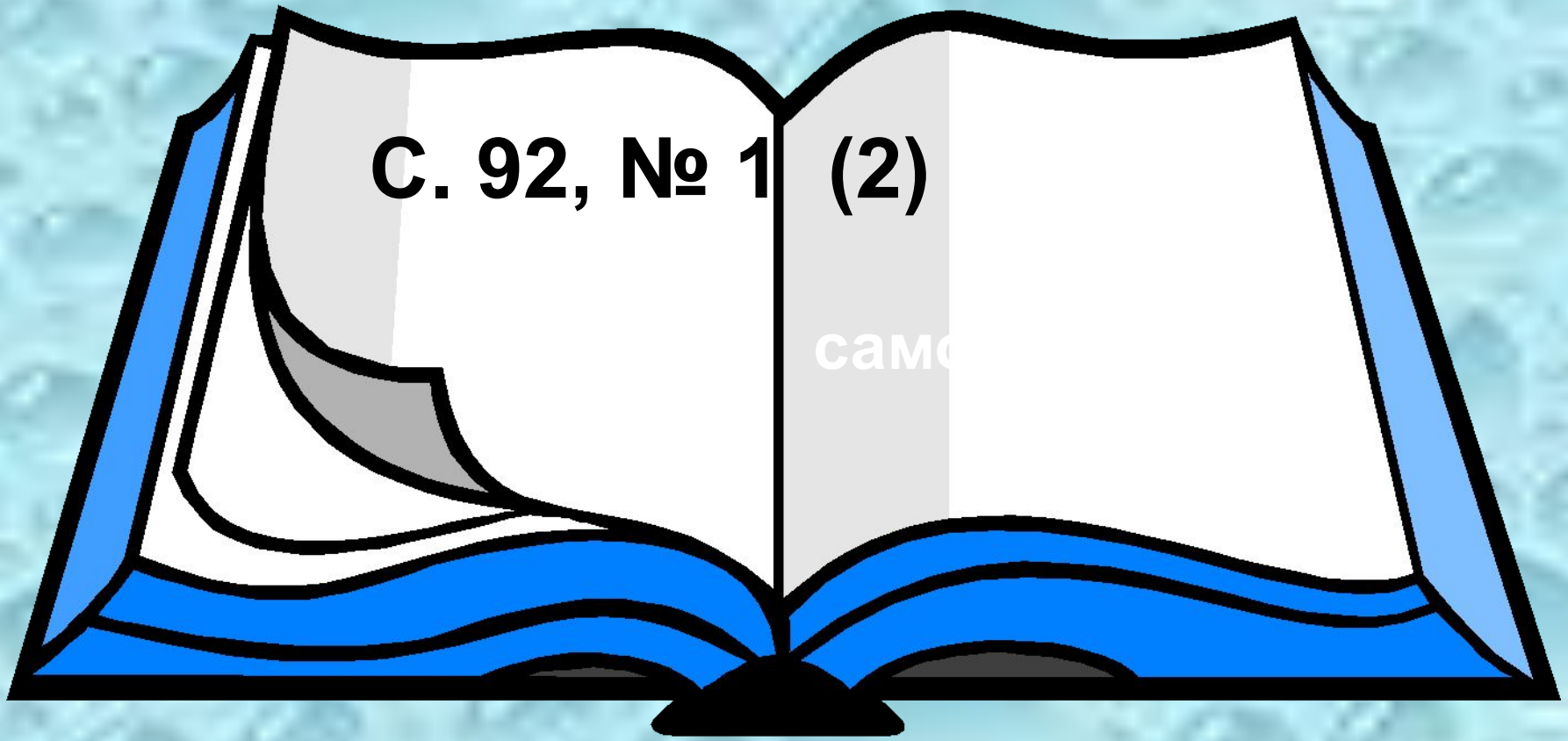

С. 92, № 1 (2)

само

Какая доля меньше?

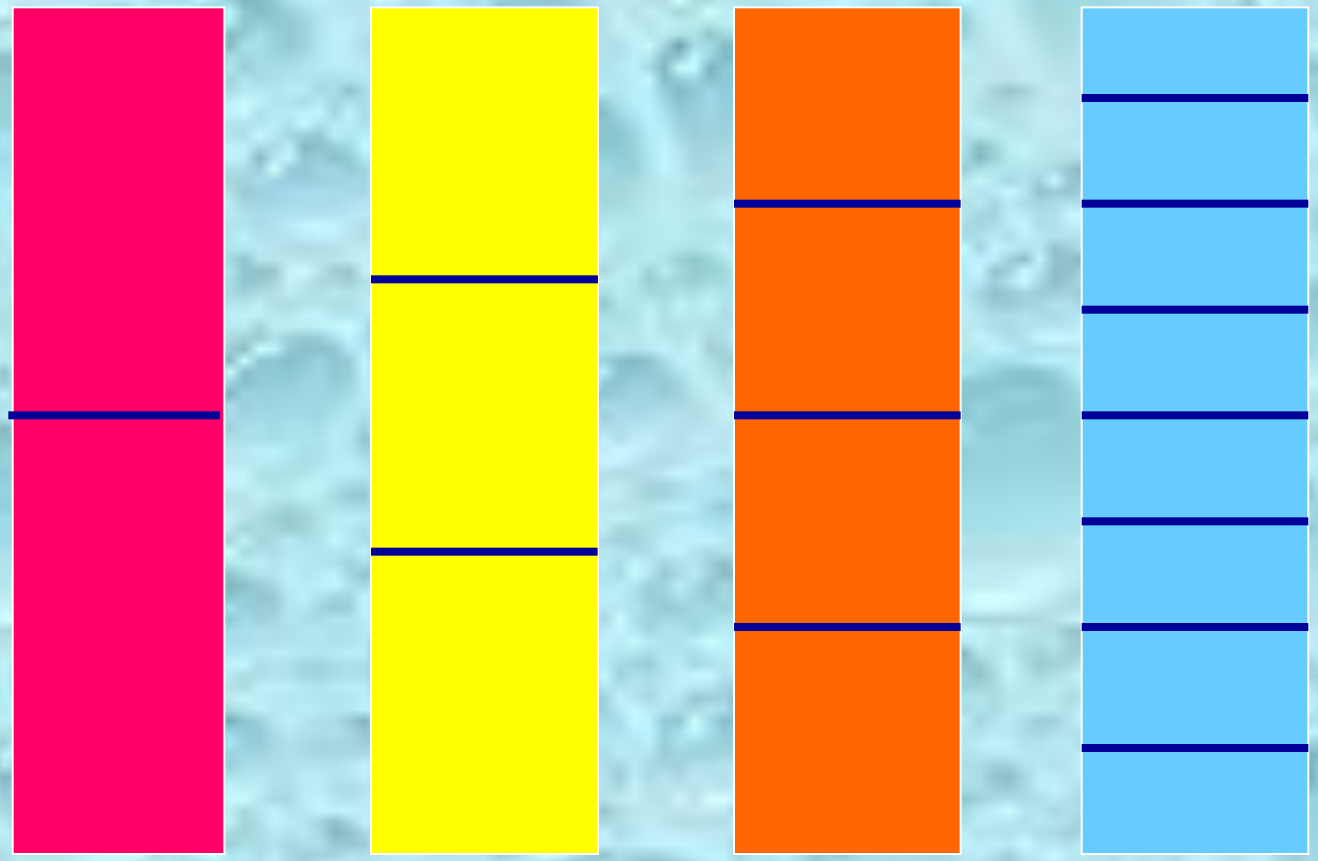

На сколько равных частей разделили торт?Сколько взяли?

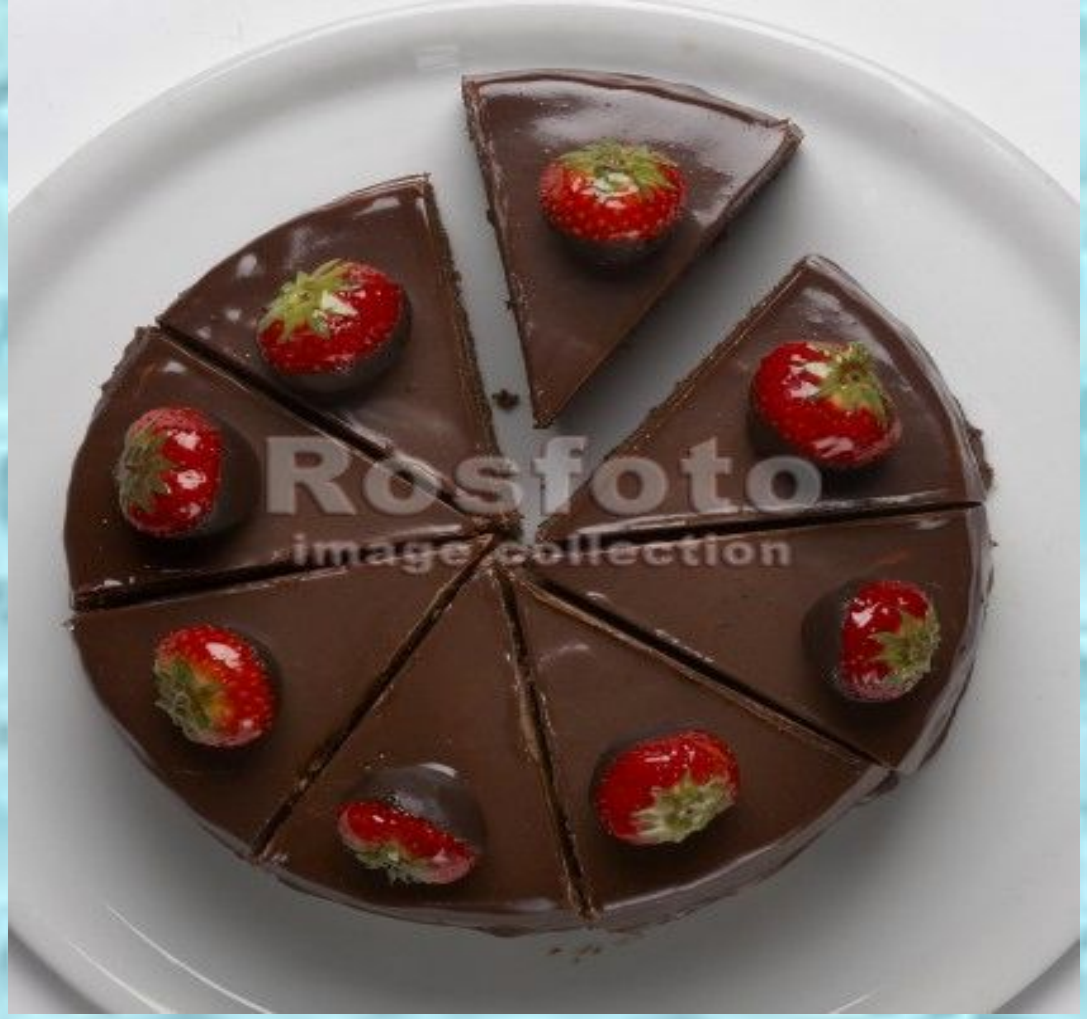

Работа в парах

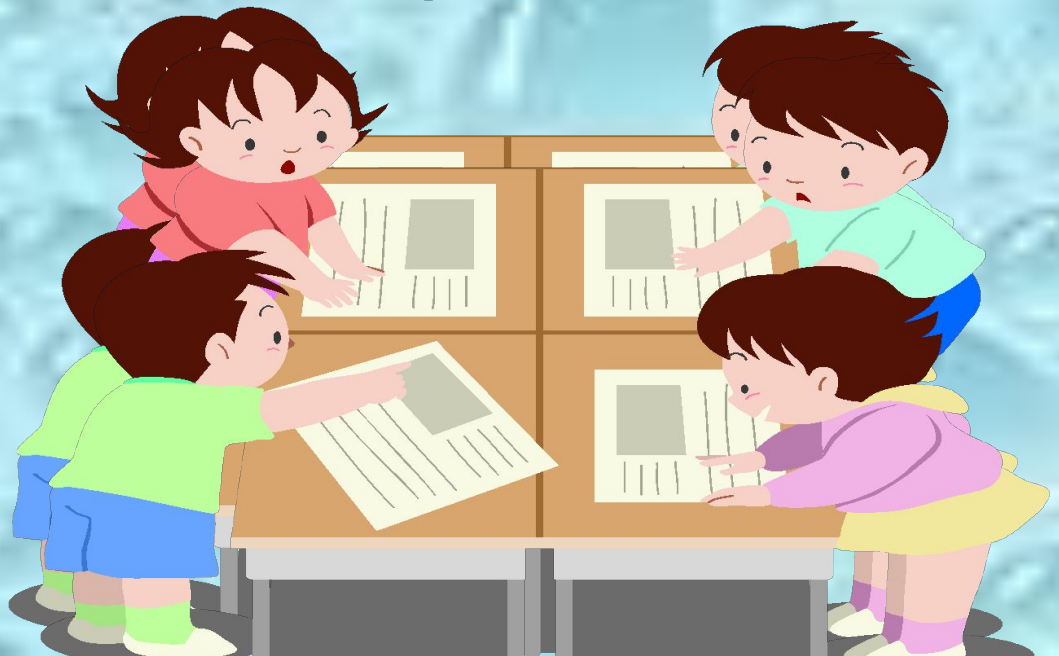

Разделите ваш пирог на 6 равных частей, потом каждую часть ещё на2

Который час?

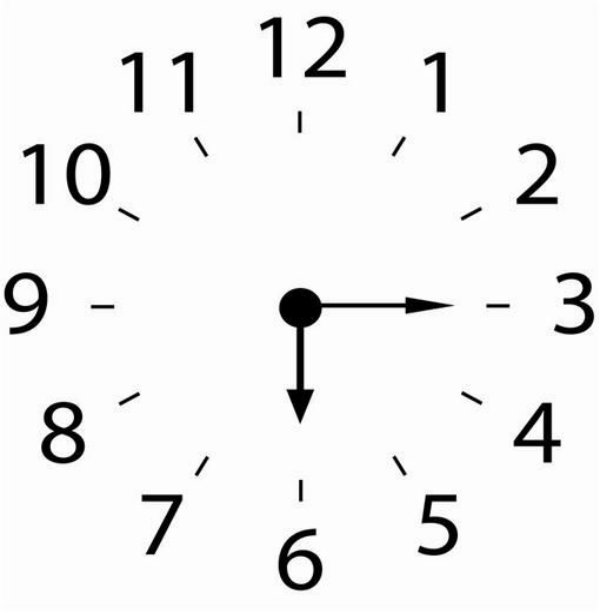

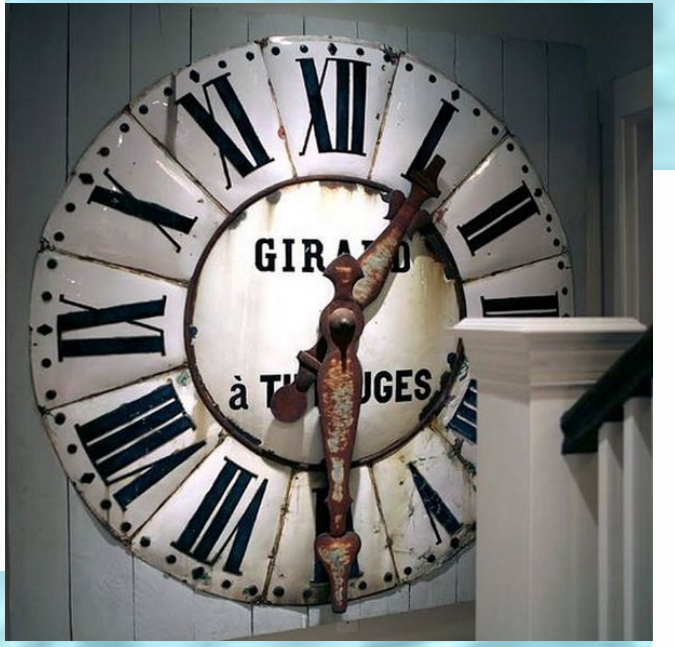

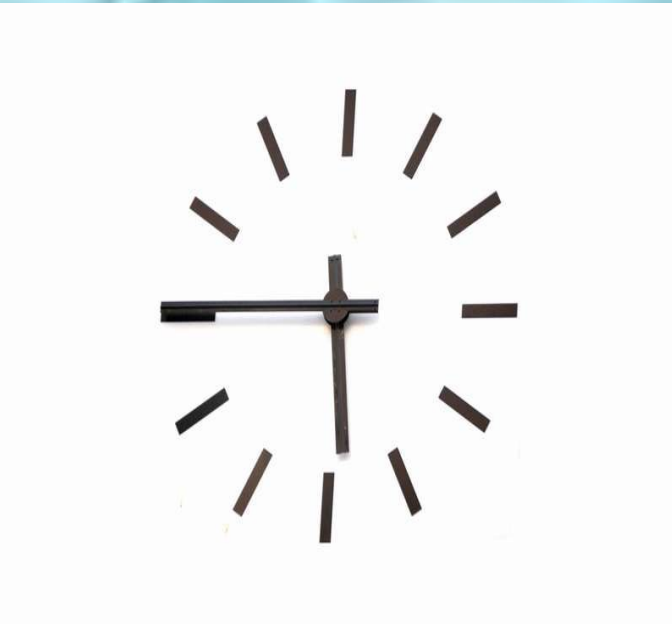

Назови время, которое показывают часы, используя слова «четверть», «половина»

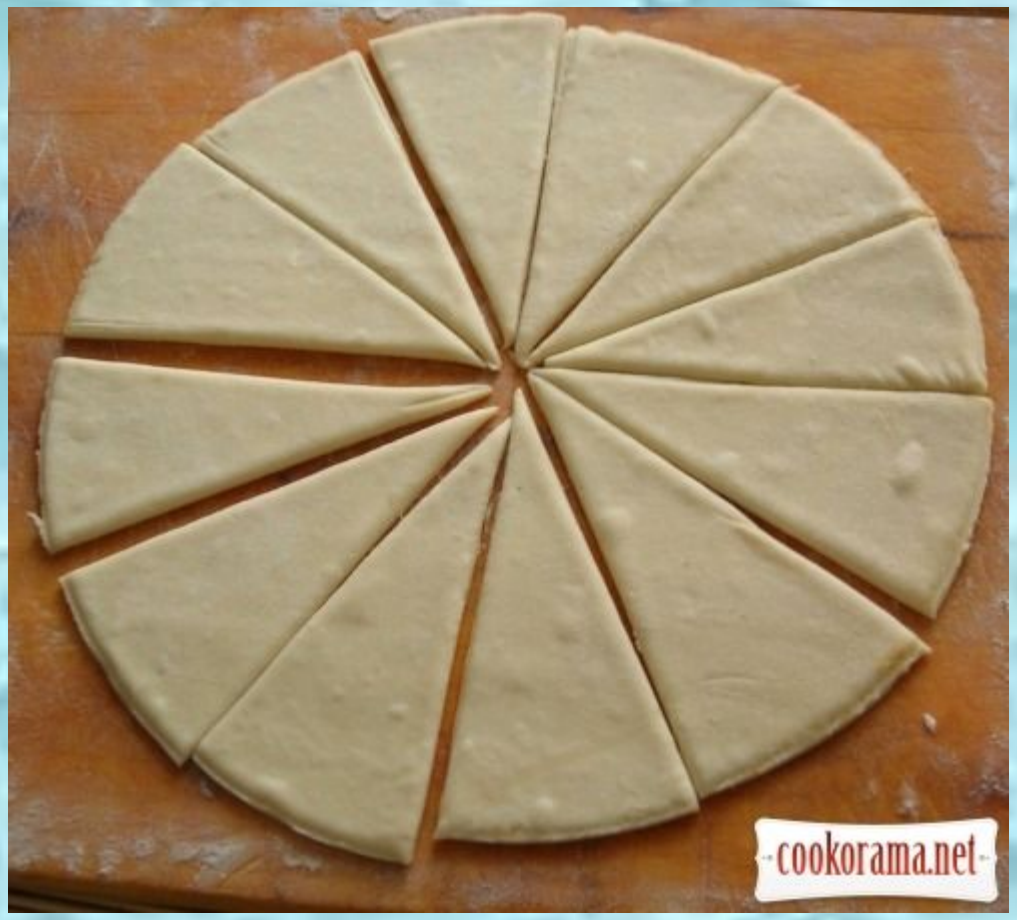

Бабушка решила испечь внукам по 2 пирожных. Сколько внуков у бабушки?

$$\frac{1}{3} \quad \frac{2}{3} \quad \frac{1}{2} \quad \frac{3}{3}$$

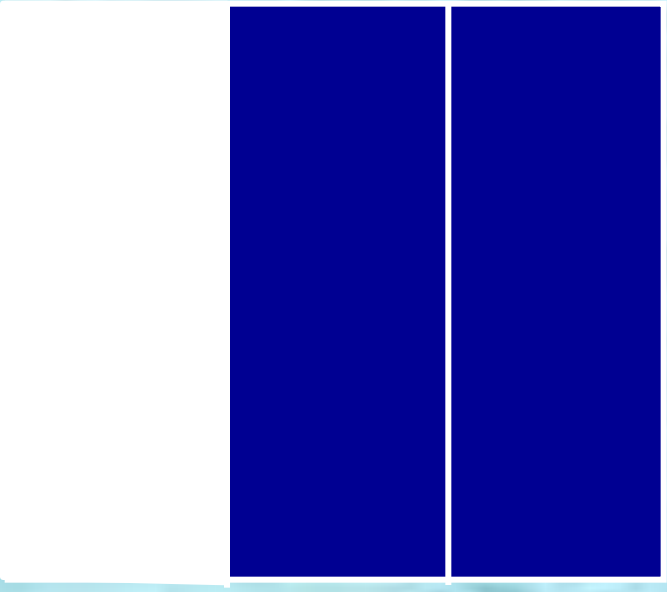

Какая часть фигуры незакрашена?

$\frac{1}{3}$ $\frac{1}{4}$ $\frac{4}{3}$ $\frac{3}{4}$

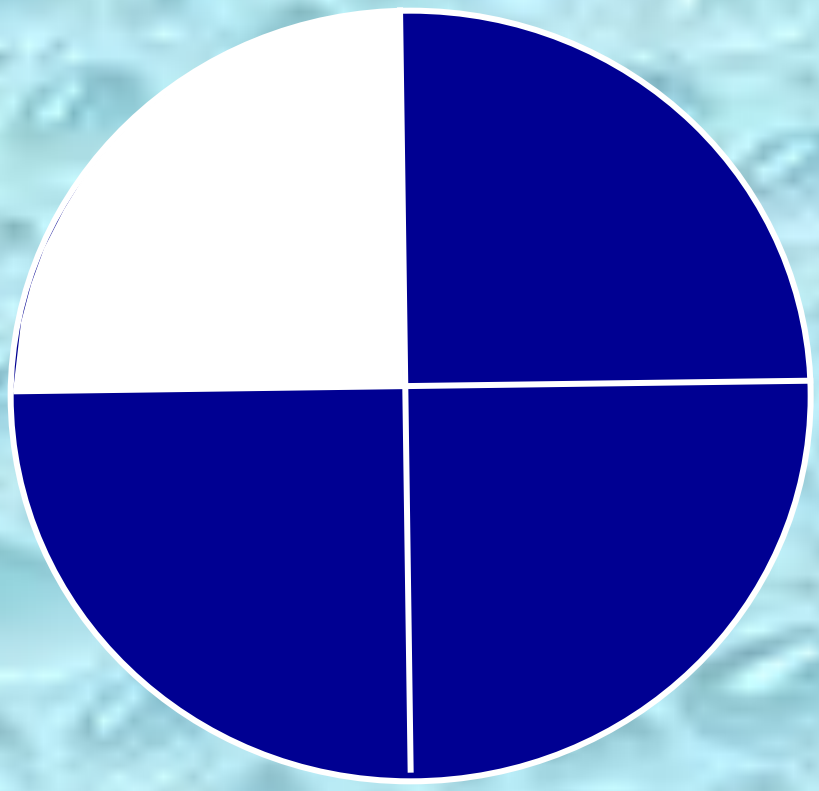

Какая часть фигуры незакрашена?

$\frac{1}{3}$ $\frac{1}{2}$ $\frac{2}{1}$ $\frac{3}{4}$

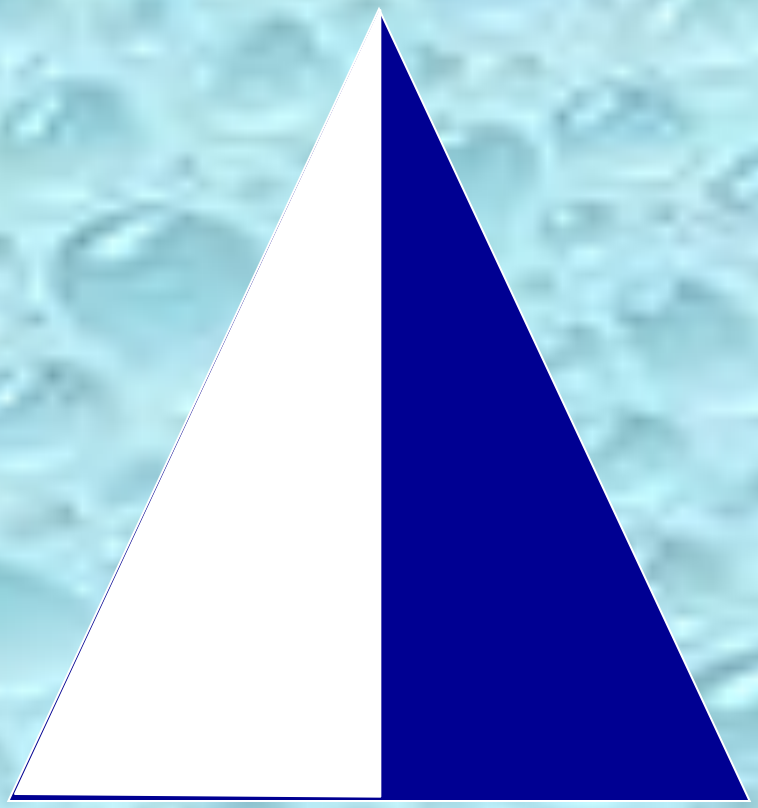

Какая часть фигуры закрашена?

$\frac{1}{5}$ $\frac{5}{4}$ $\frac{4}{5}$ $\frac{3}{5}$

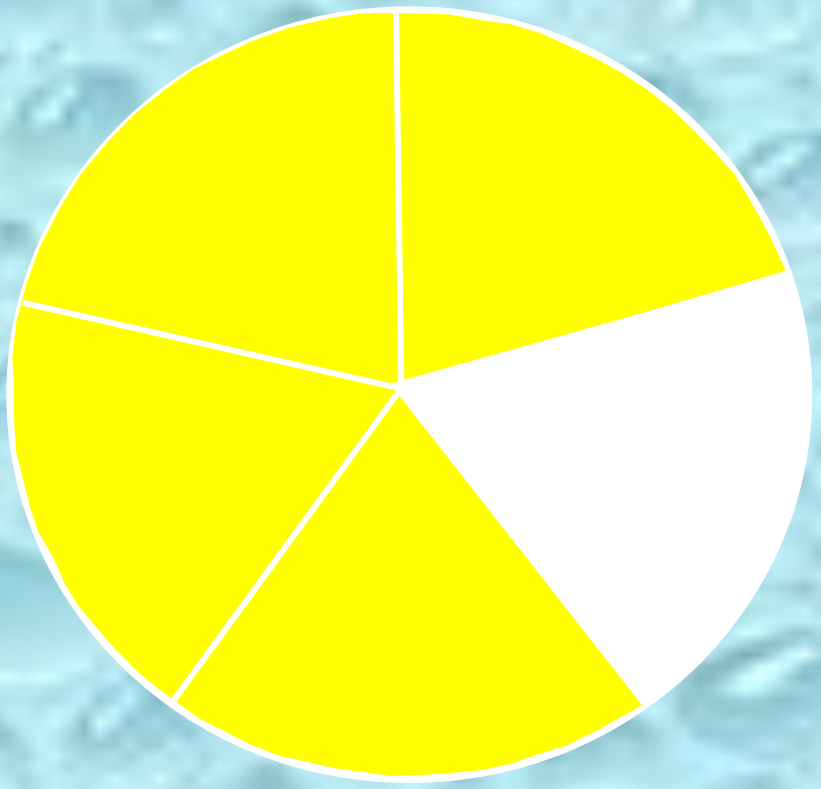

Какая часть фигуры закрашена?

$$\frac{1}{3} \qquad \frac{1}{2} \qquad \frac{2}{1} \qquad \frac{3}{4}$$

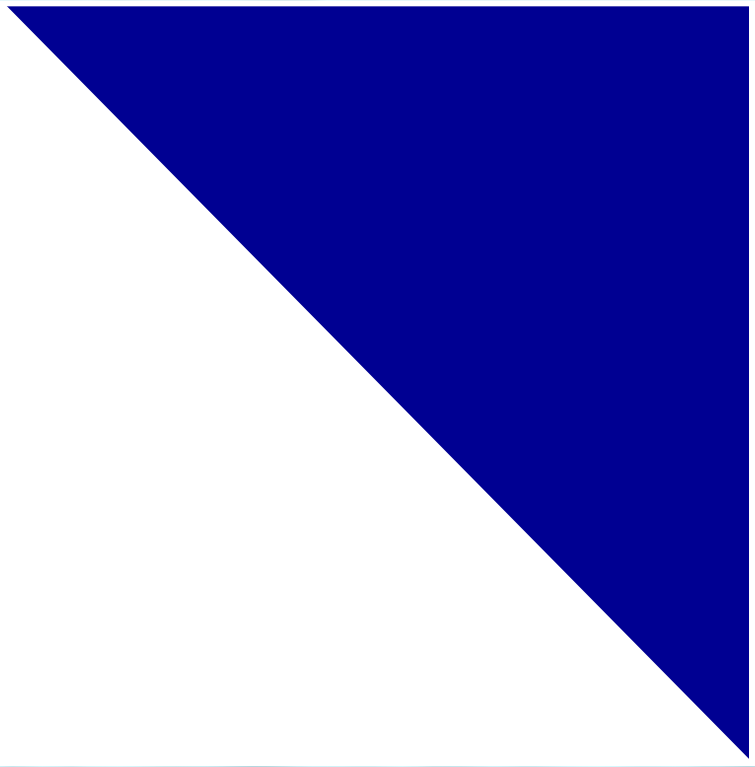

Какая часть фигуры закрашена?

Определи

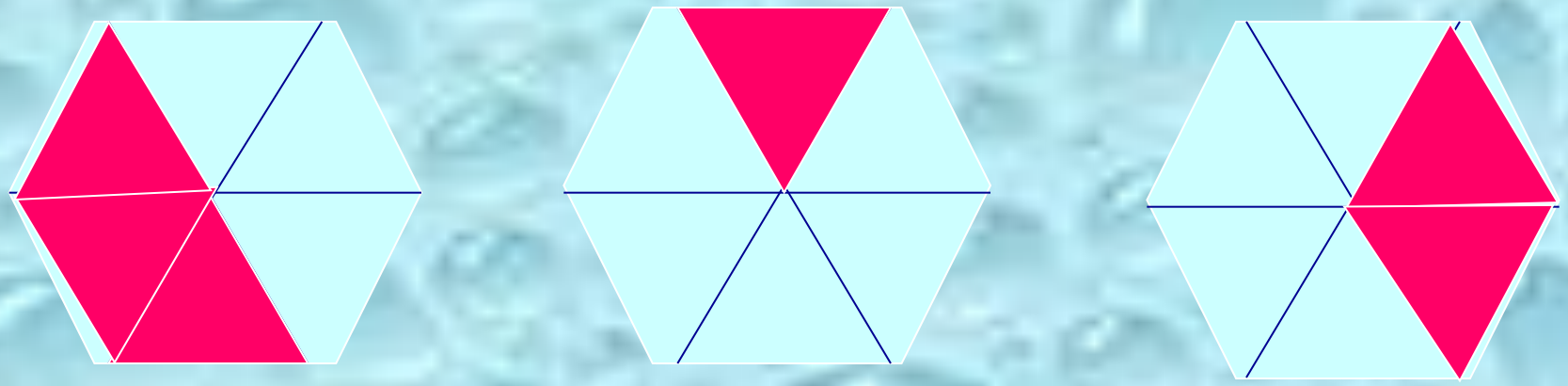

- Кто из девочек какую долю раскрасил, если Таня закрасила большую долю, чем Оля, а Лена закрасила большую долю, чем Таня?.

Рефлексия

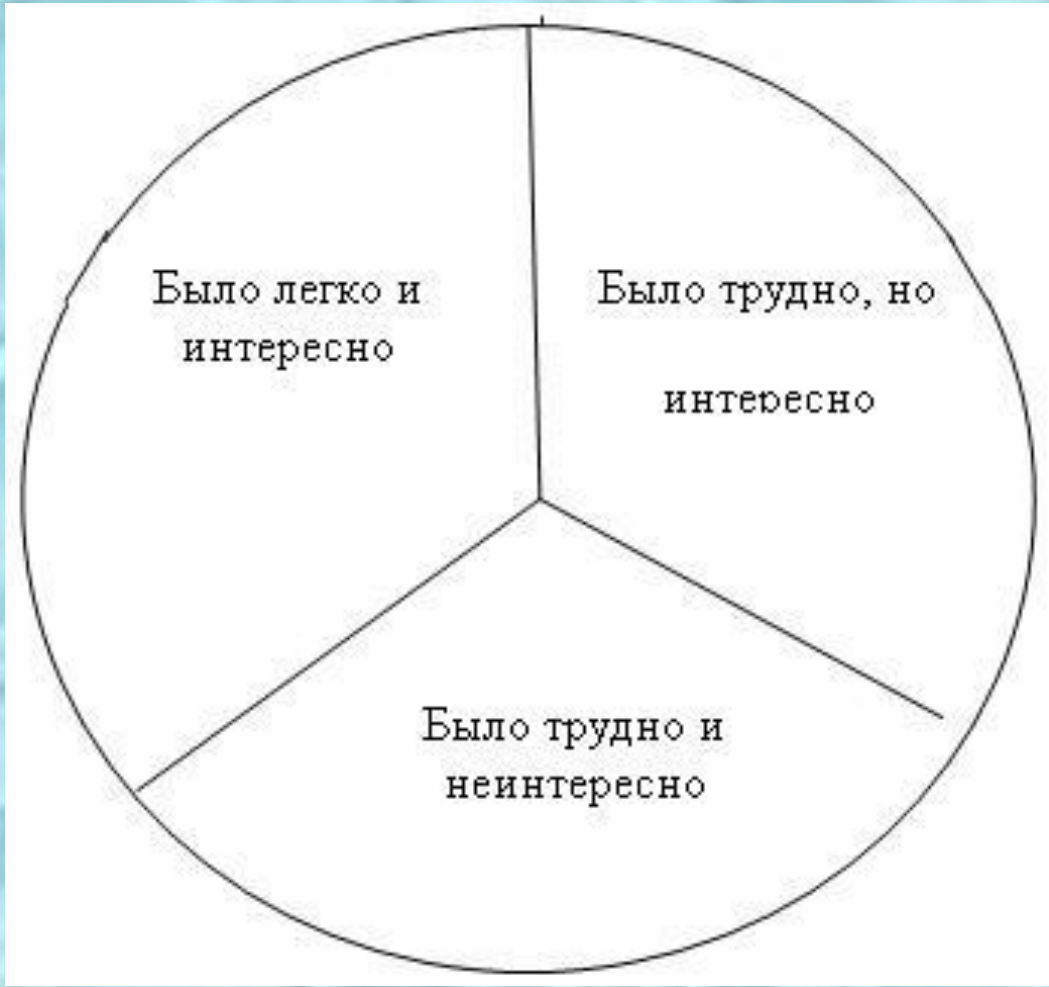

- Закрасьте одну часть круга

Молодцы!

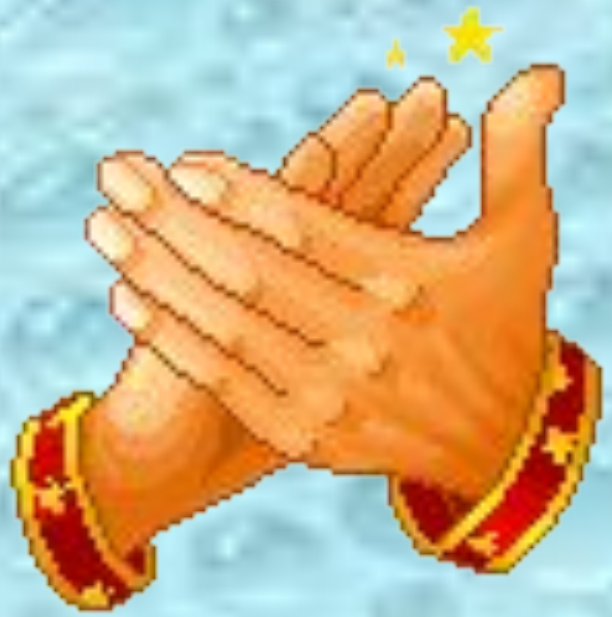