Урок математики

26 февраля.
Классная работа.

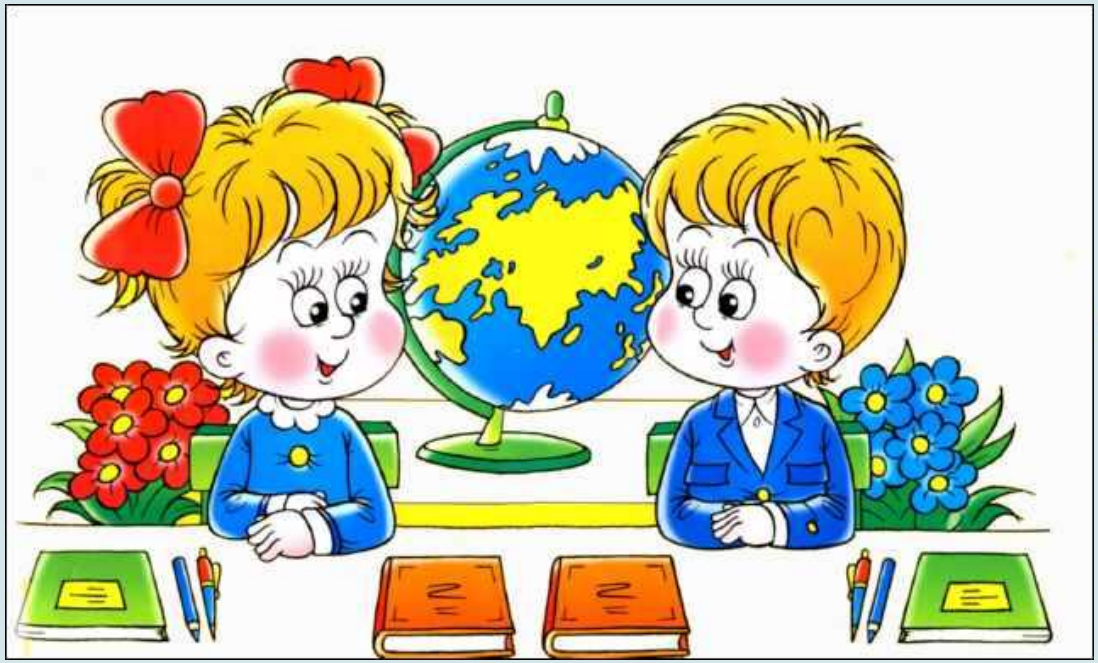

Устный счёт

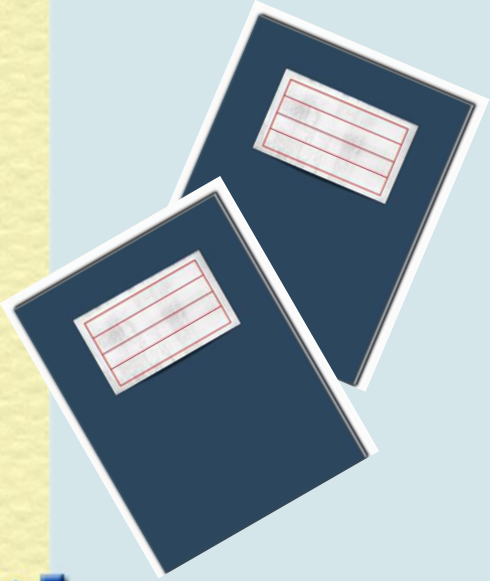

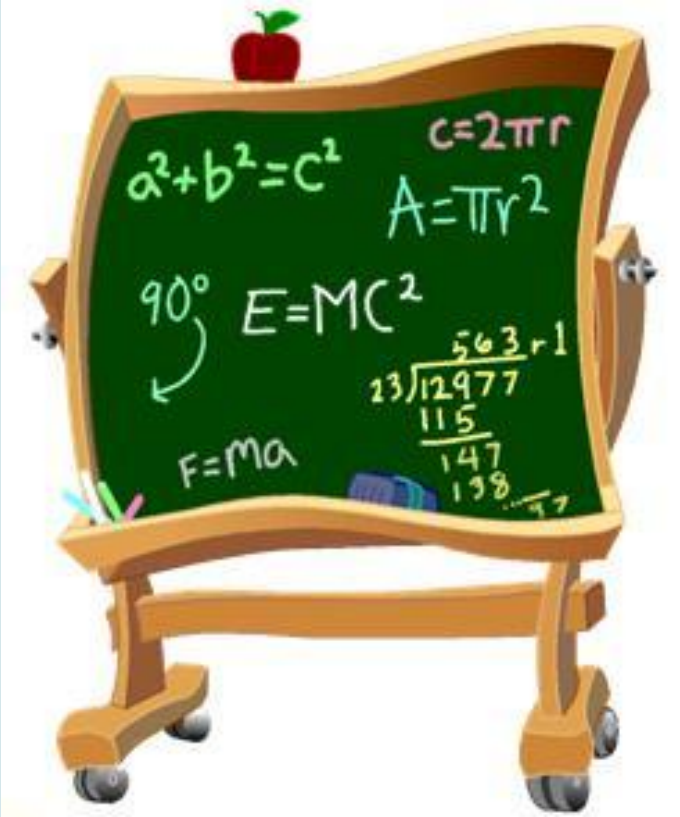

Запишите числа, в которых:

8сот. 7дес. 5ед.

9ед. 6дес. 4сот.

7сот. 6ед.

5сот. 3дес.

60дес.

875, 469, 706, 530, 600

575, 169, 406, 230, 300

595, 189, 426, 250, 320

Молодцы!

С какими величинами мы знакомы?

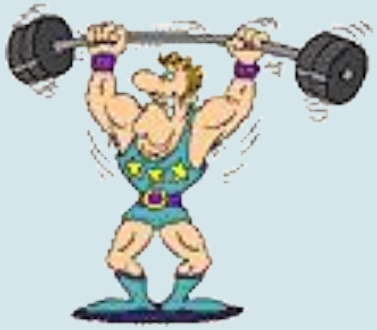

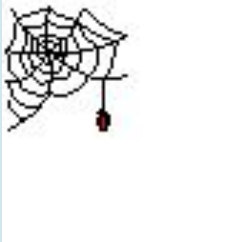

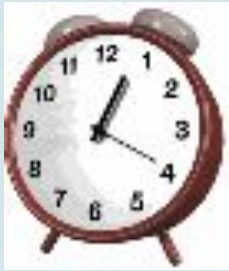

масса

длина

время

(8+9)-2 -- P (10-8) + 9 –T

13+7 – E 6+8 – M

14 20 11 15

M E T P

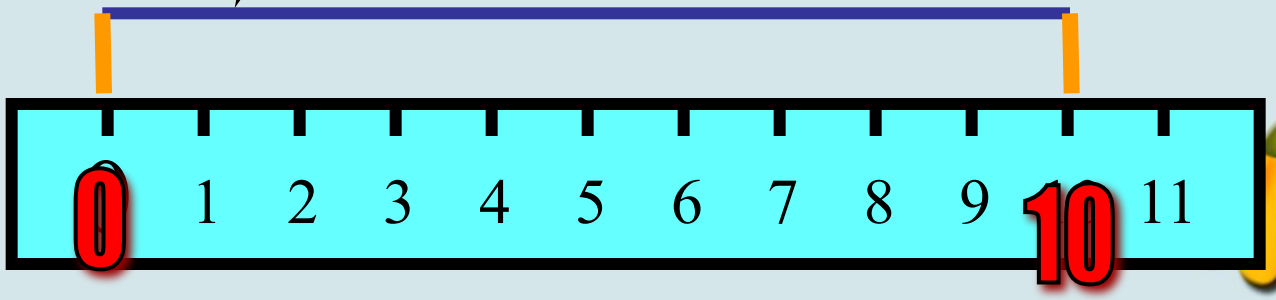

10 см

1 дм

Единицы измерения длины и их соотношения:

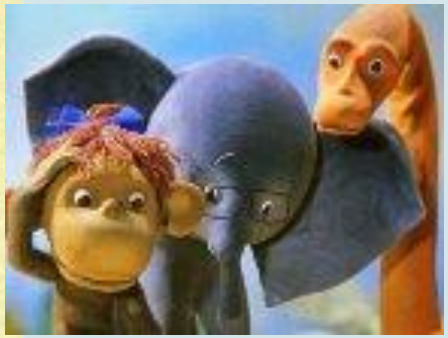

1 дм = 10 см

М Е Т Р

1 м = 10 дм = 100 см

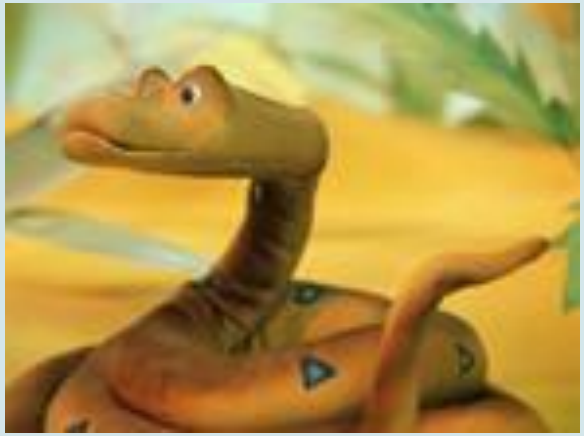

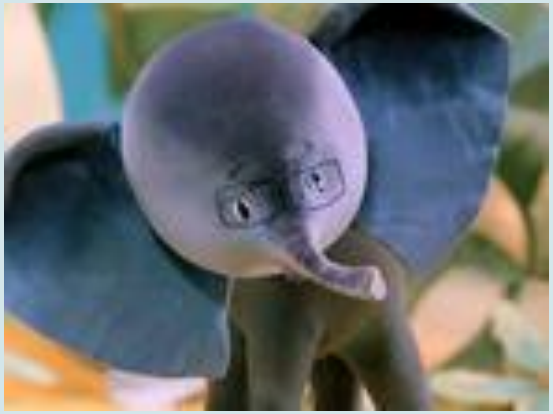

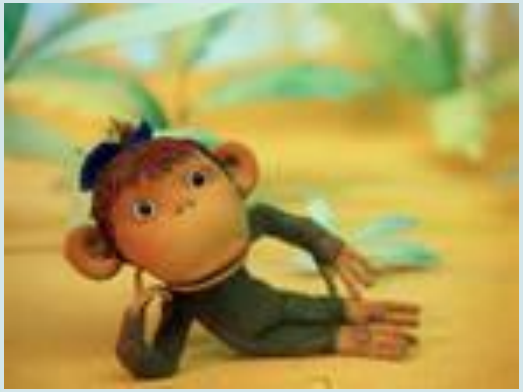

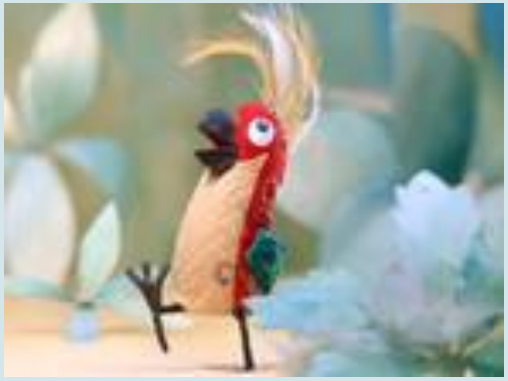

Давным-давно...

ПЯДЬ

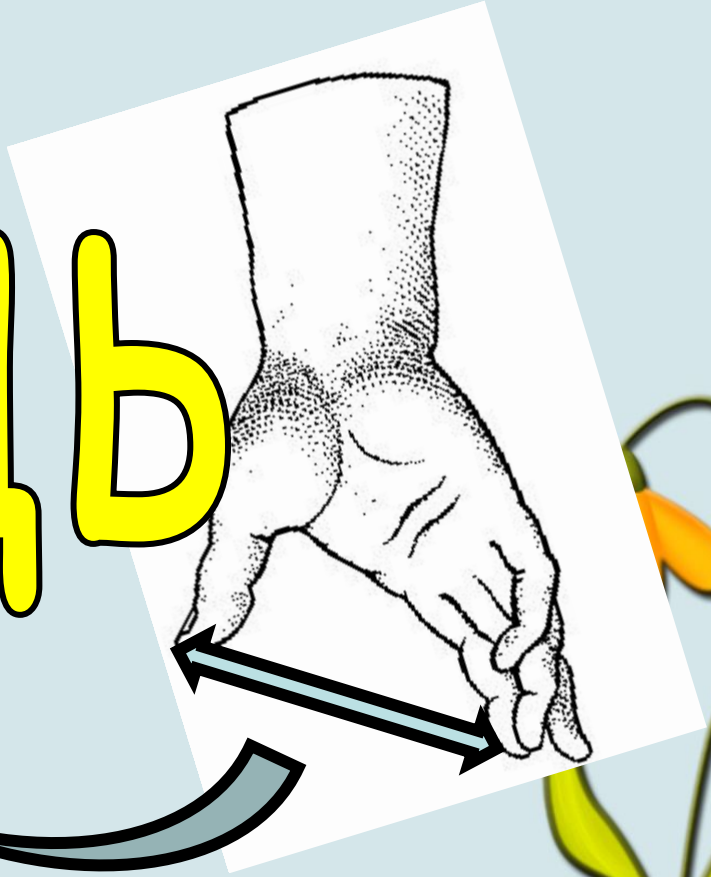

Давным-давно...

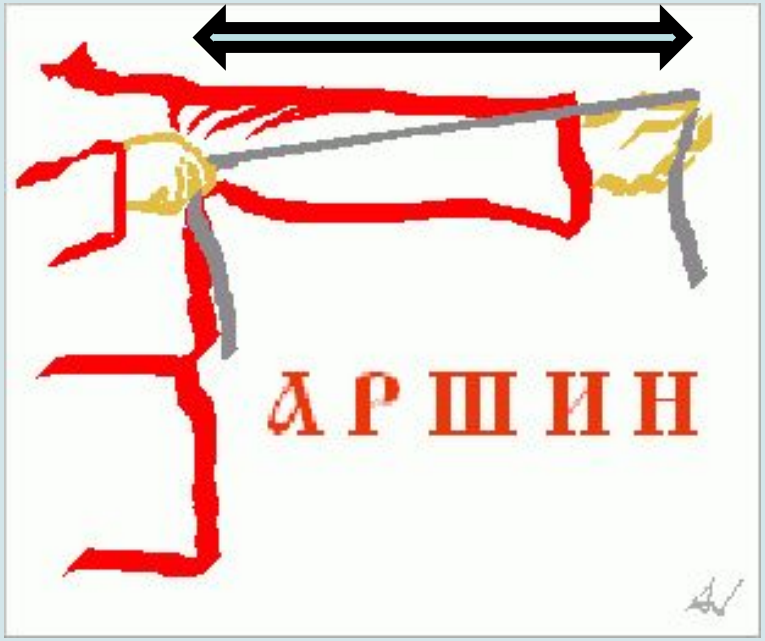

Давным-давно...

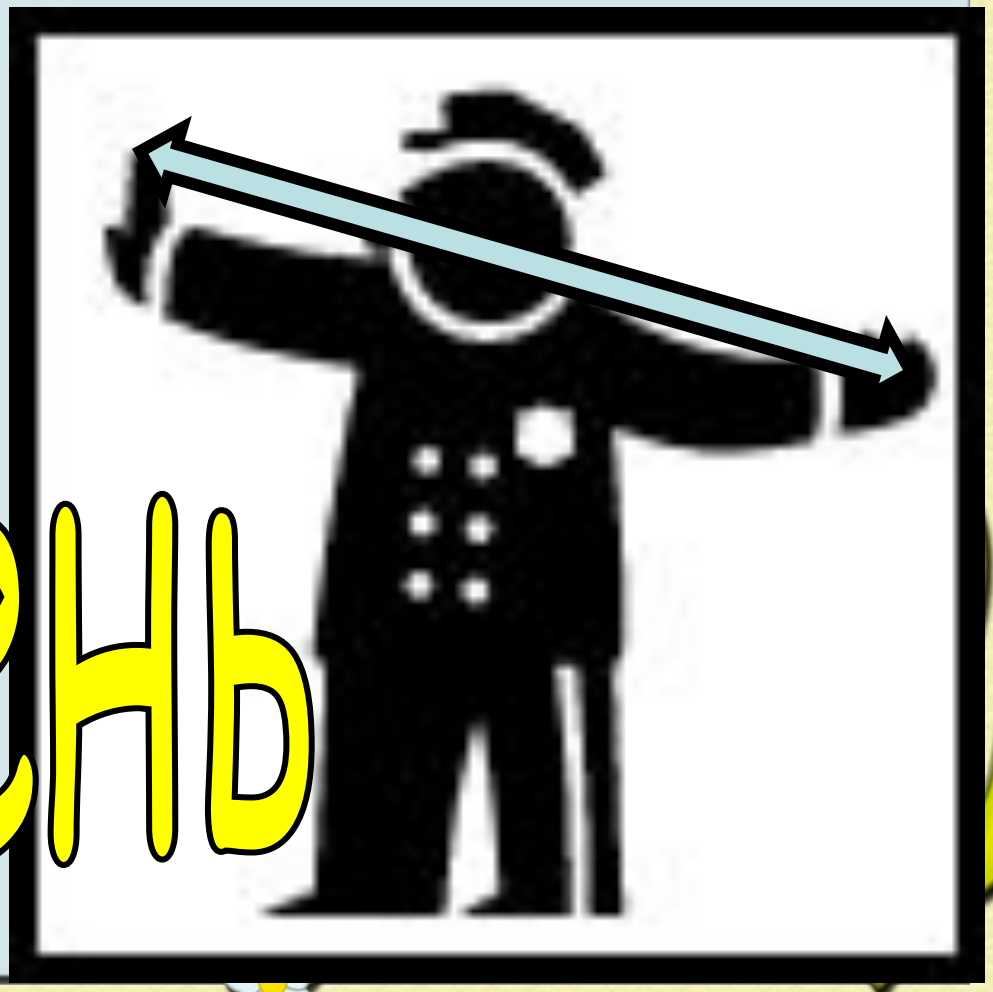

сажень

Давным-давно...

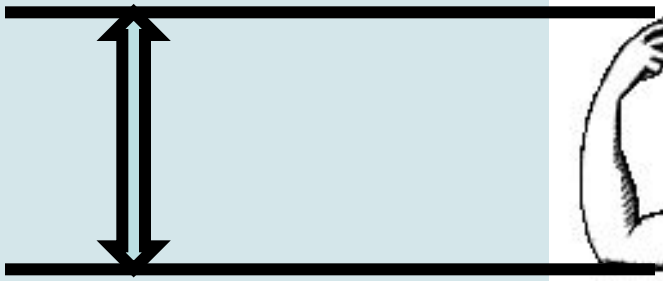

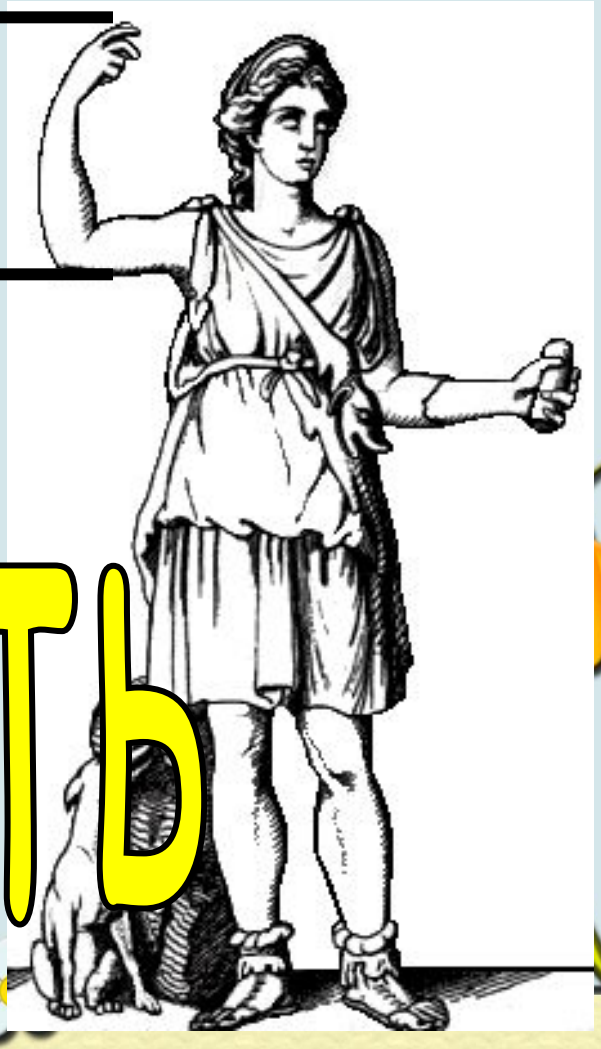

ЛОКОТЬ

Локти у всех разные...

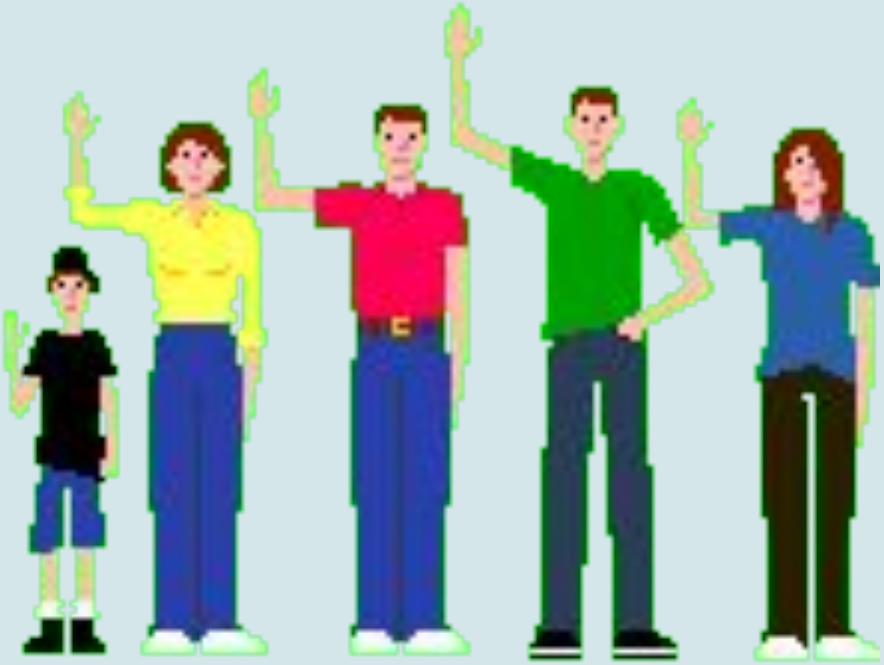

Измерительные инструменты

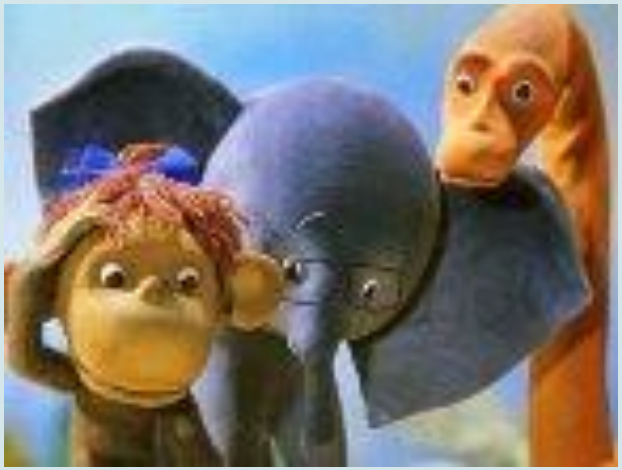

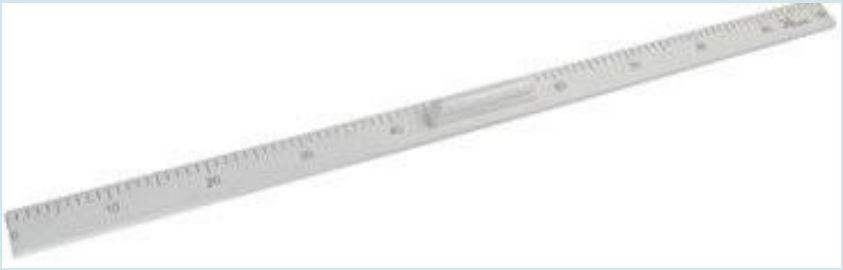

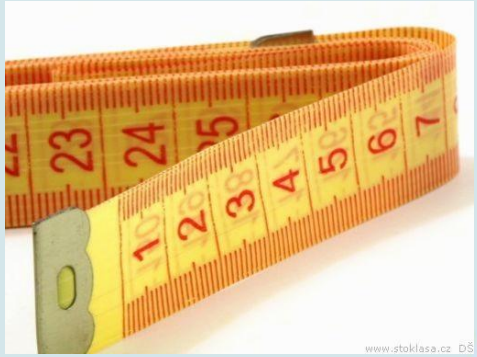

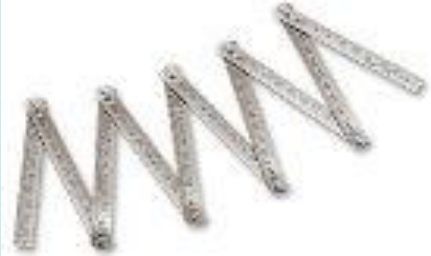

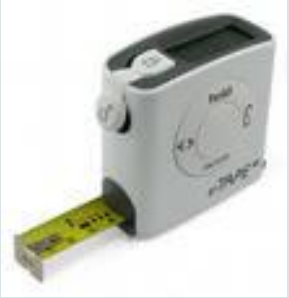

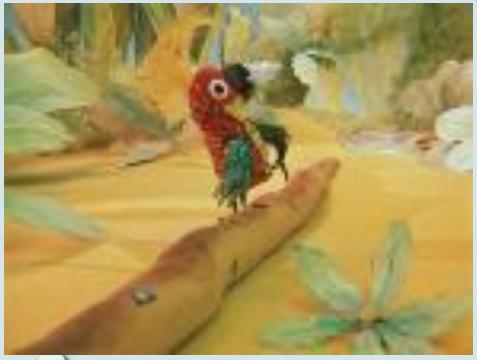

<, > или =

- 9м 5 дм. > 93 дм
- 7дм6см. = 76см
- 62см. < 6м2см
- 4дм9см. < 5дм
- 5дм6см. > 54дм
- 38м3дм. < 39м
- 74дм. < 8м
- 2м8дм. < 29дм

Зарядка для глаз

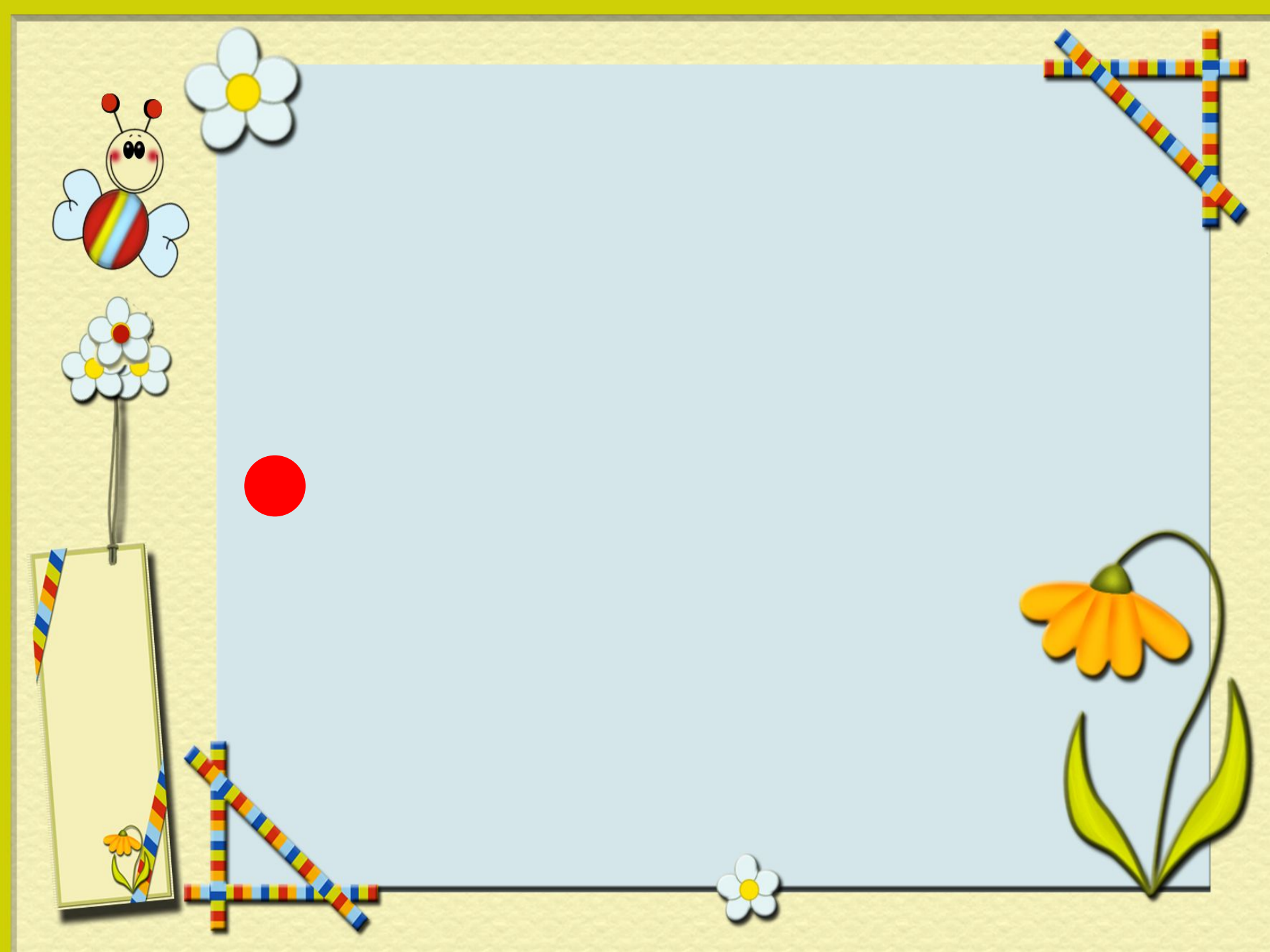

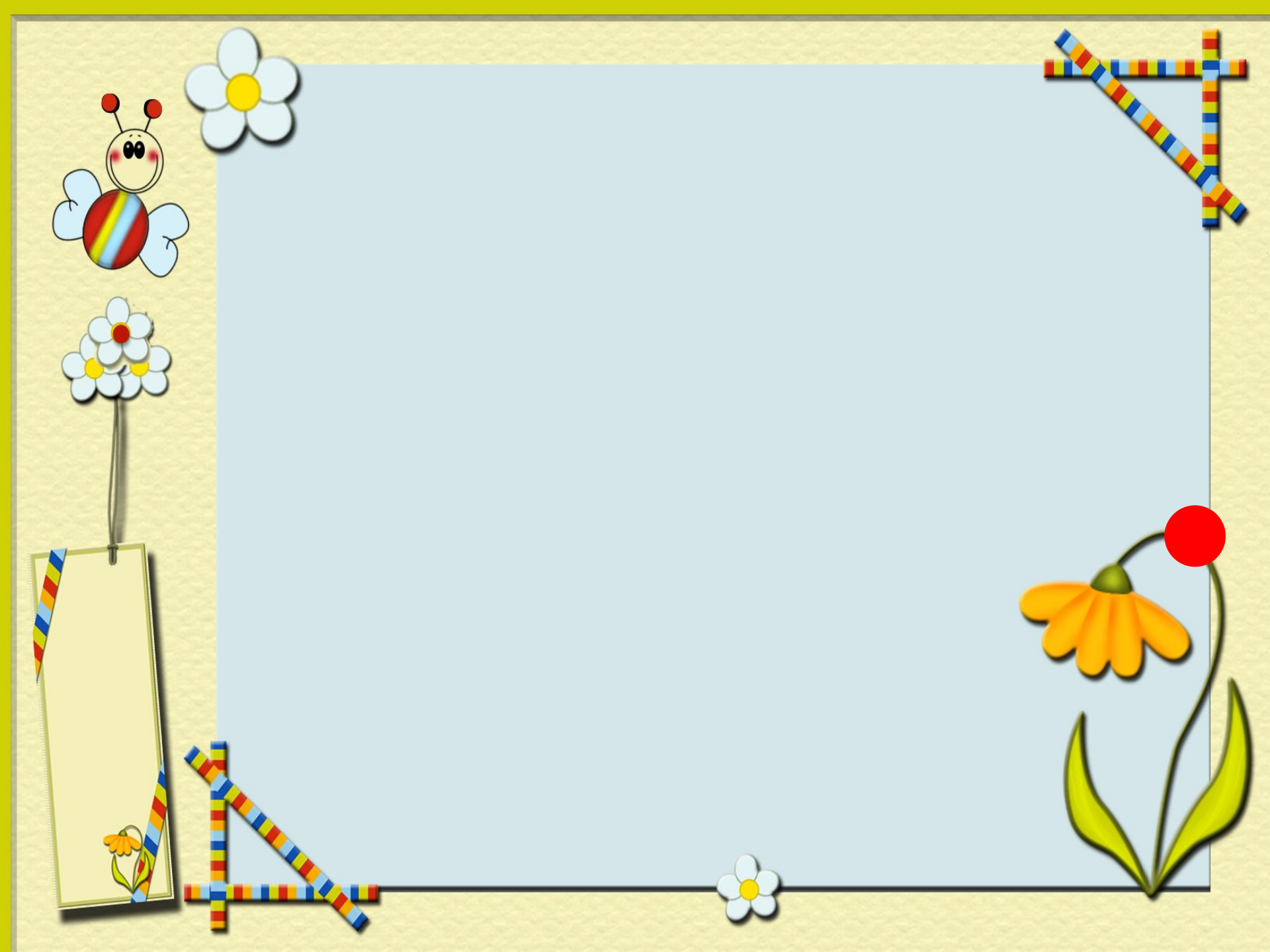

Итог урока

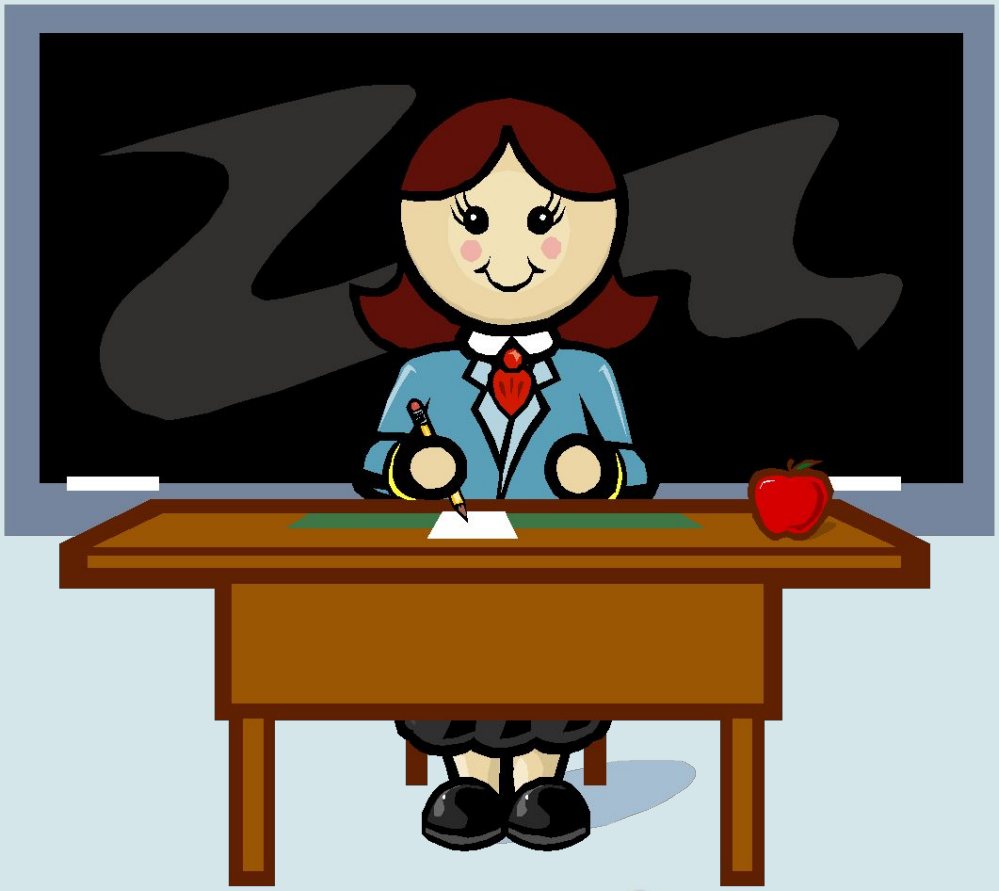

1. С какой величиной работали?

масса длина время

2. Что не является единицей измерения длины?

сантиметр метр диаметр дециметр

3. В какой единице удобнее измерять путь от "маленькой" школы до "большой"?

в дециметрах в сантиметрах в метрах

4. В какой единице удобнее измерить длину крышки стола?

в дециметрах в сантиметрах в метрах

ещё сомневаюсь, допускаю ошибки

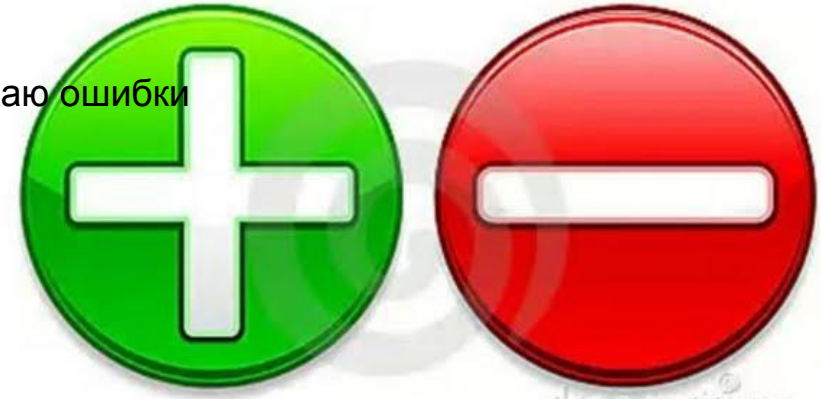

я большую часть заданий не понял, мне нужна помощь.

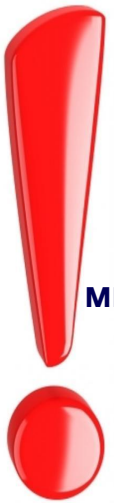

мне всё понятно, всё выполнил верно.

Спасибо за работу!

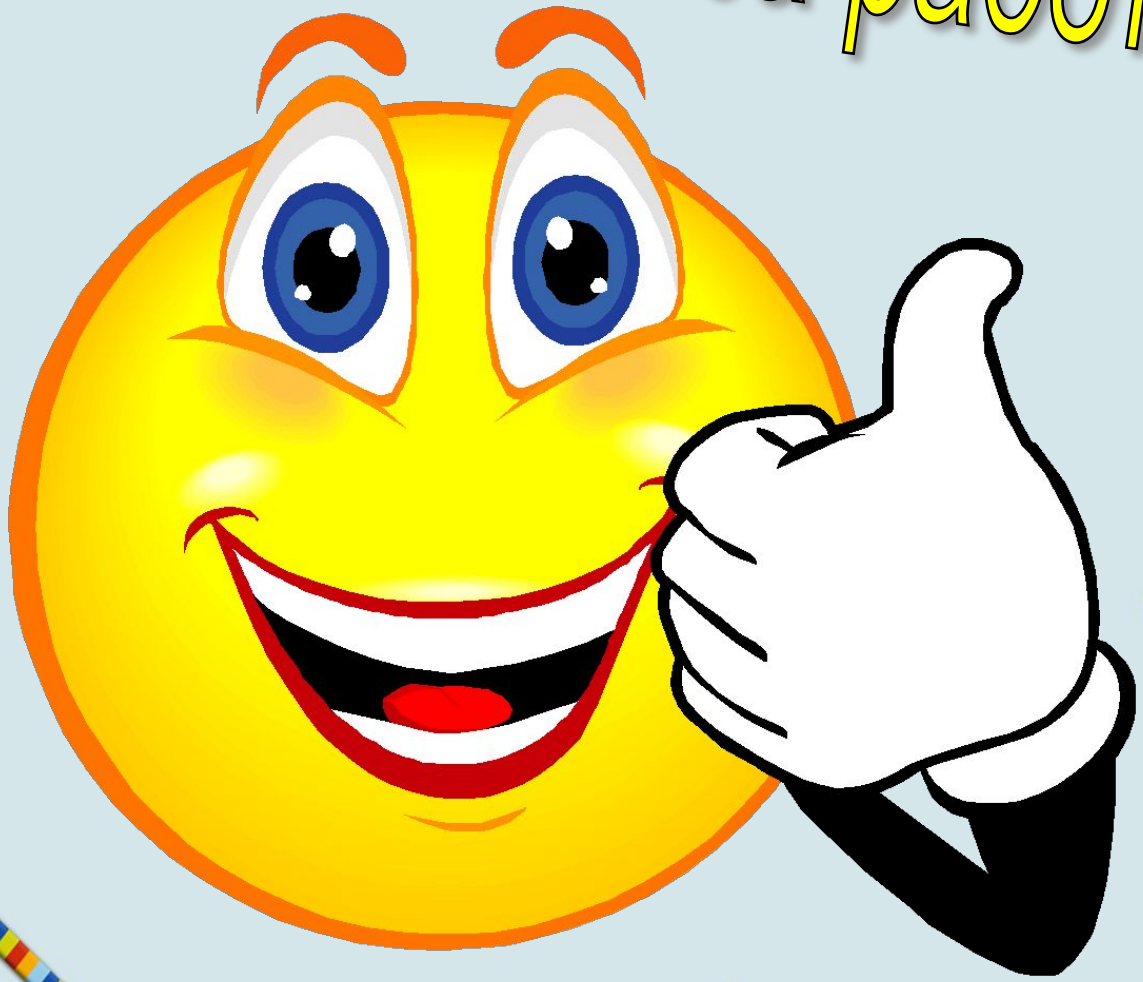