Урок математики в 1 классе Закрепление знаний по теме «Числа от 1 -10. Сказка В.Ф. Одоевского «Мороз Иванович»

Урок составила Ермилова Галина Фёдоровна учитель начальных классов

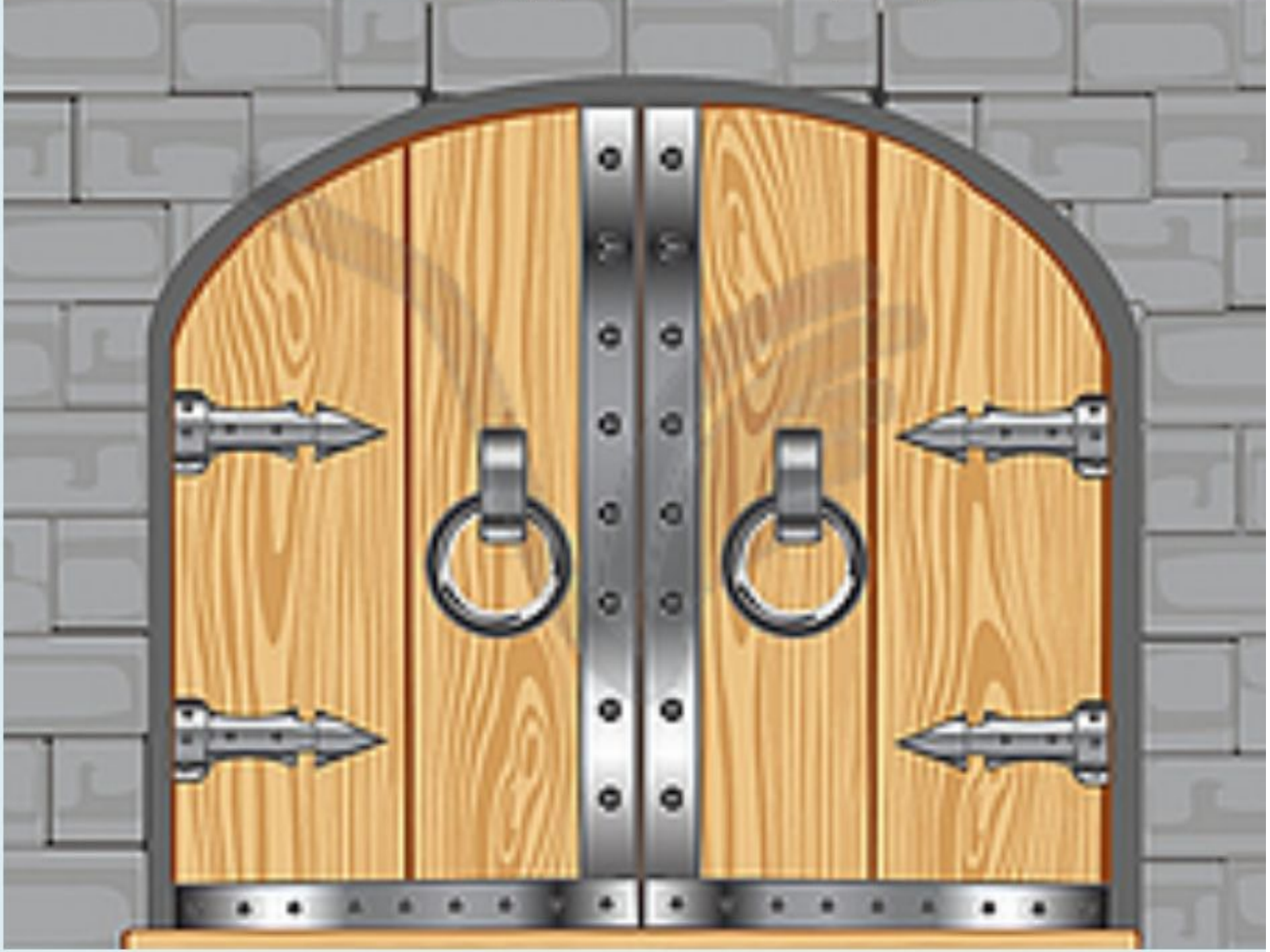

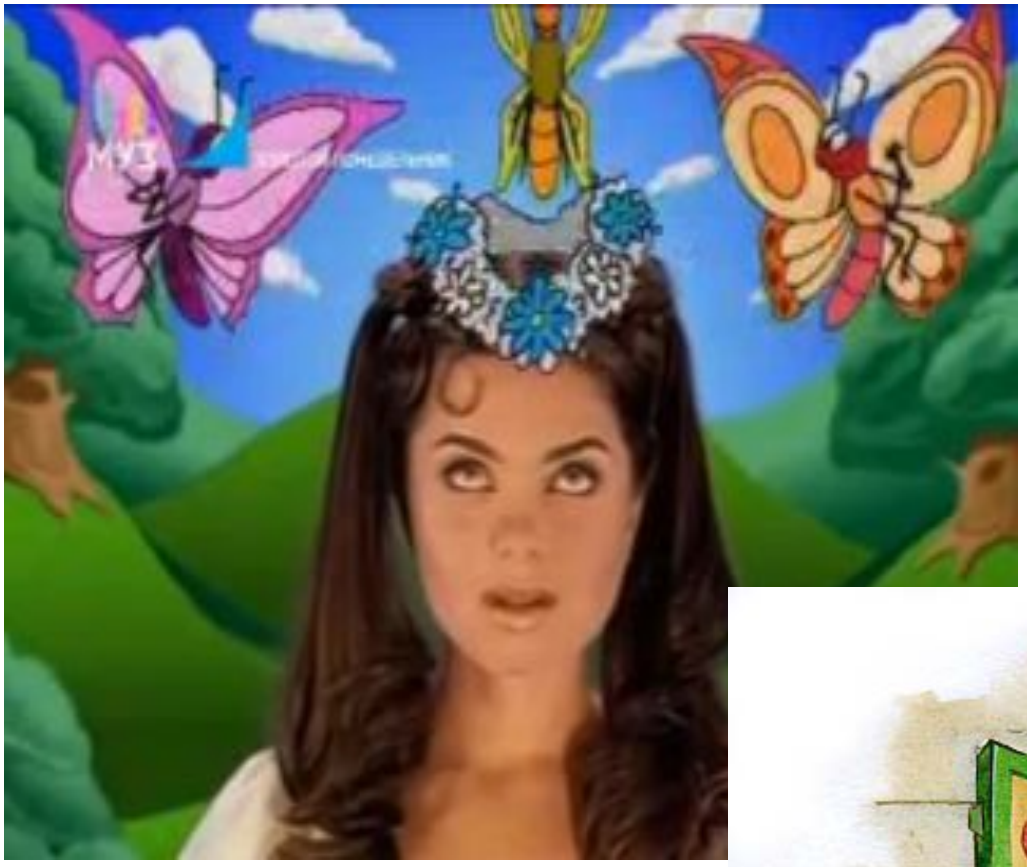

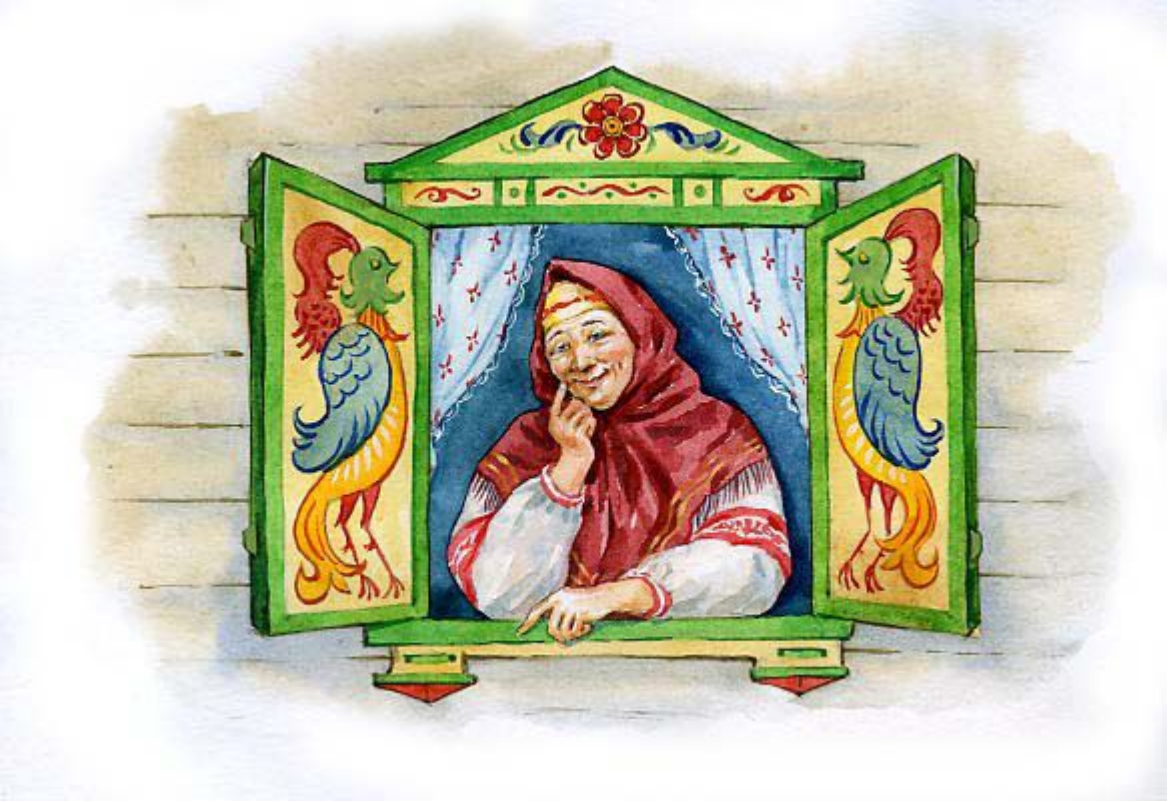

Тема: «Числа от 1-10»

- Цель: Научились ли мы считать, и соотносить каждую цифру с соответствующим числом предметов, умеем ли выполнять сложение и вычитание вида +-1, +- 2.
- Знаем ли состав чисел 5,6,7,8.

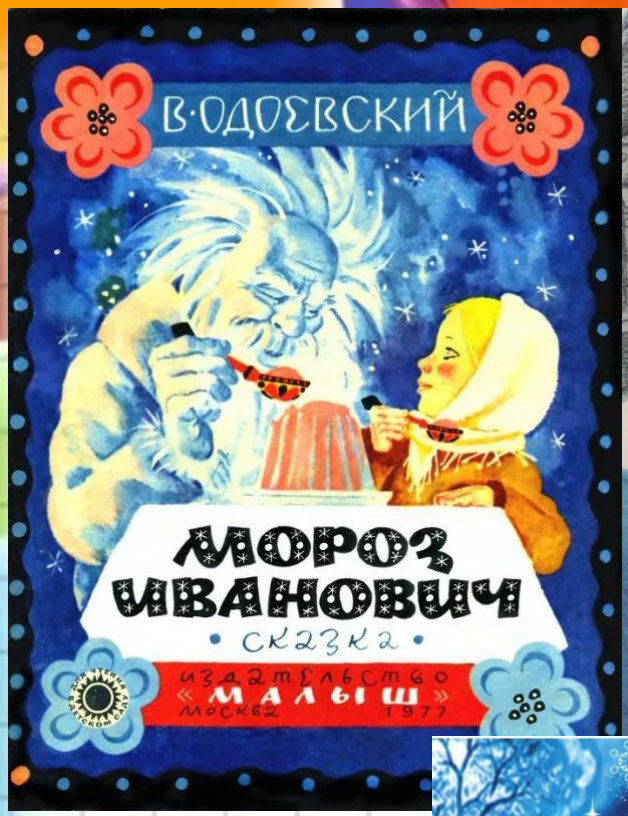
В. ОДОЕВСКИЙ
МОРОЗ ИВАНОВИЧ
СКАЗКА
ИЗДАТЕЛЬСТВО «МАЛЫШ»
МОСКВА 1977

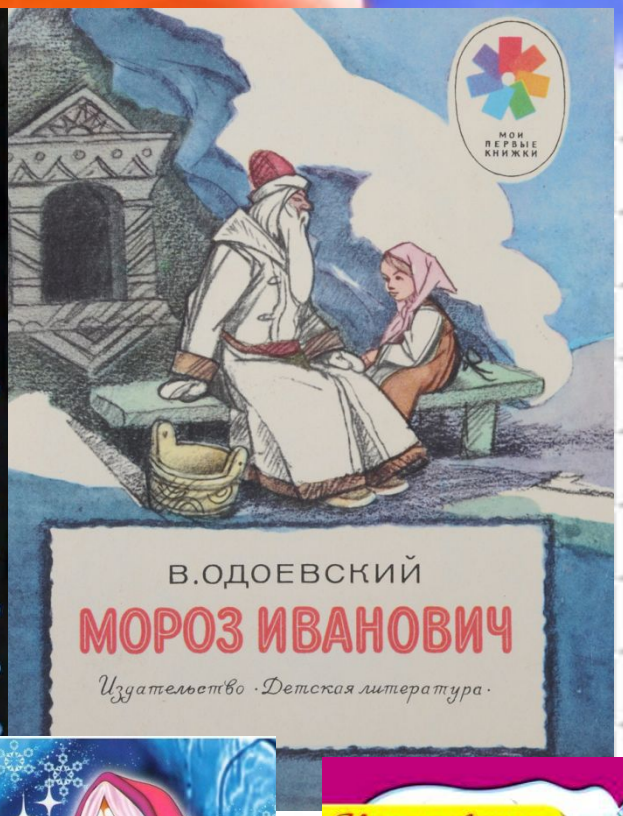
МОИ ПЕРВЫЕ КНИЖКИ
В. ОДОЕВСКИЙ
МОРОЗ ИВАНОВИЧ
Издательство · Детская литература ·

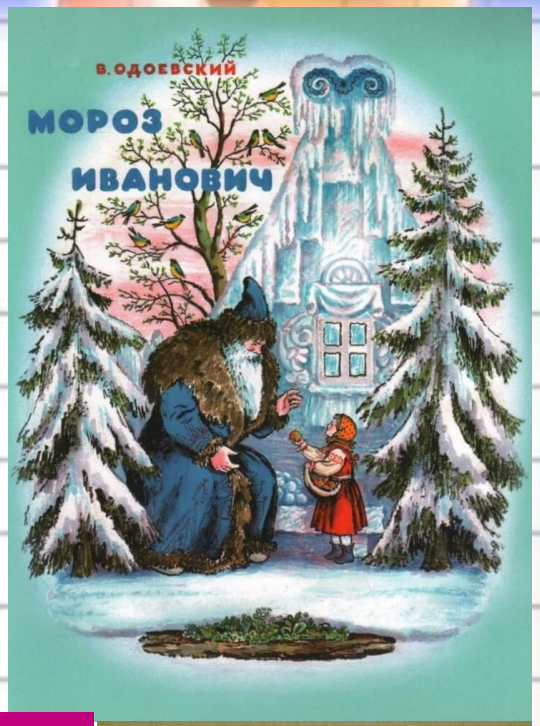
В. ОДОЕВСКИЙ
МОРОЗ ИВАНОВИЧ

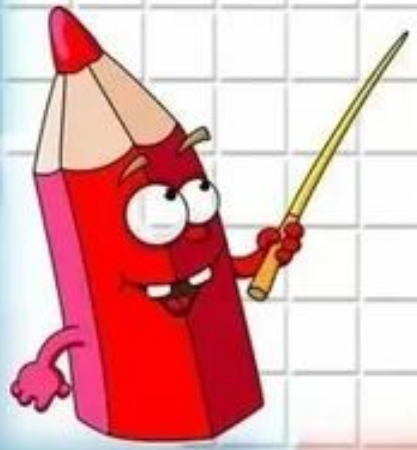

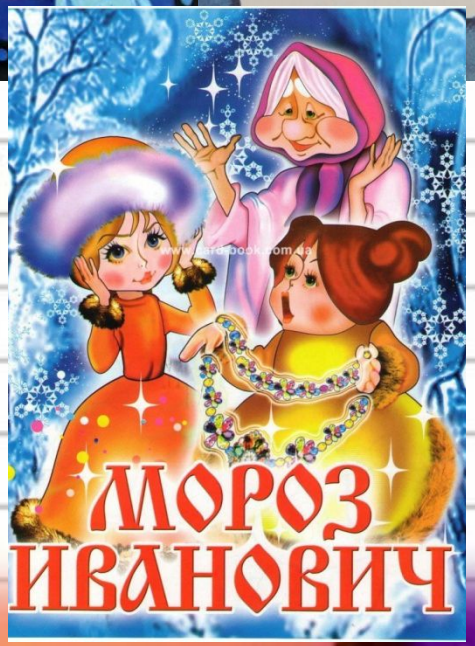
МОРОЗ ИВАНОВИЧ

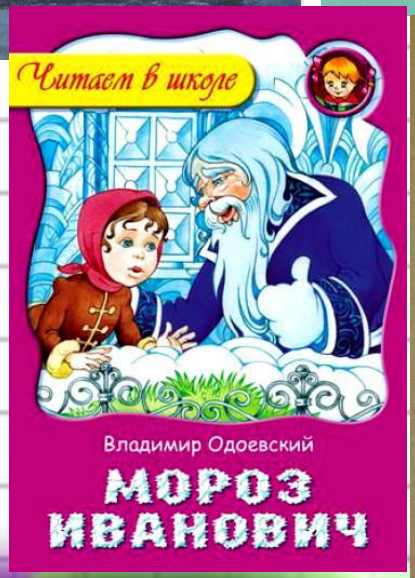
Читаем в школе
Владимир Одоевский
МОРОЗ ИВАНОВИЧ

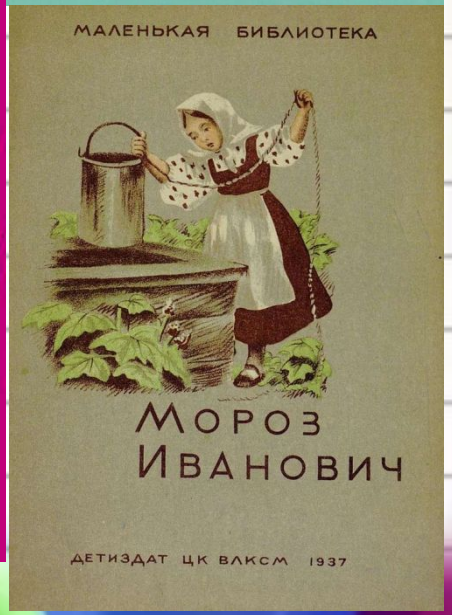
МАЛЕНЬКАЯ БИБЛИОТЕКА
МОРОЗ ИВАНОВИЧ
ДЕТИЗДАТ ЦК ВЛКСМ 1937

Устный счёт

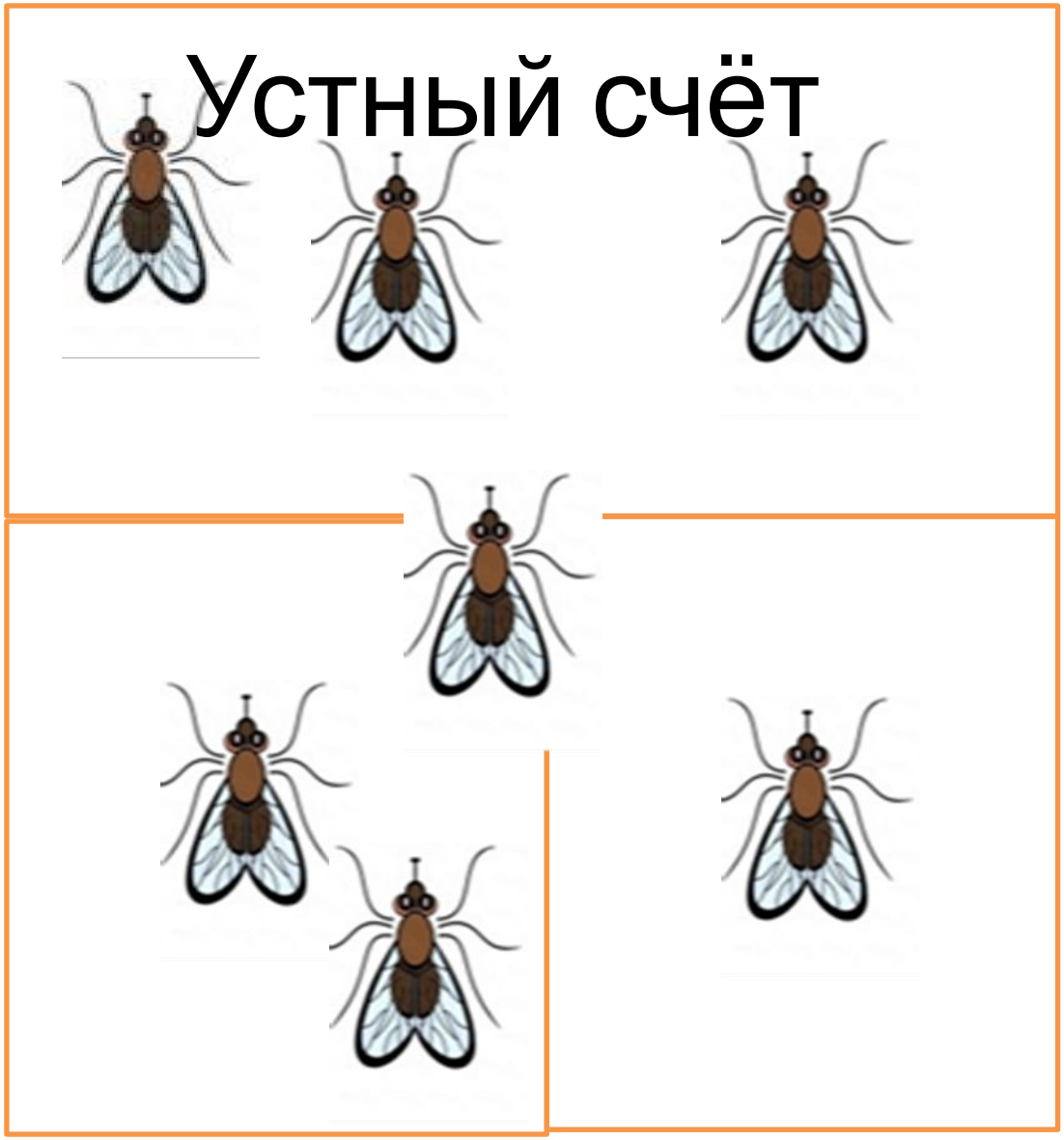

Соотнесите картинку и число

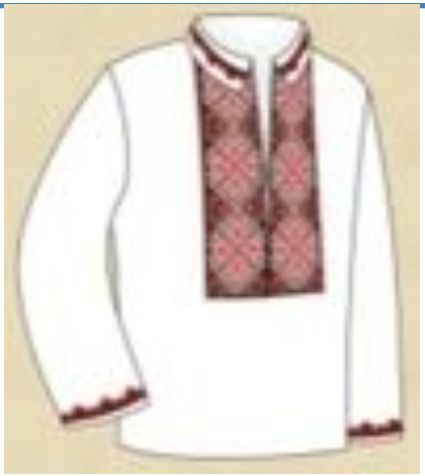

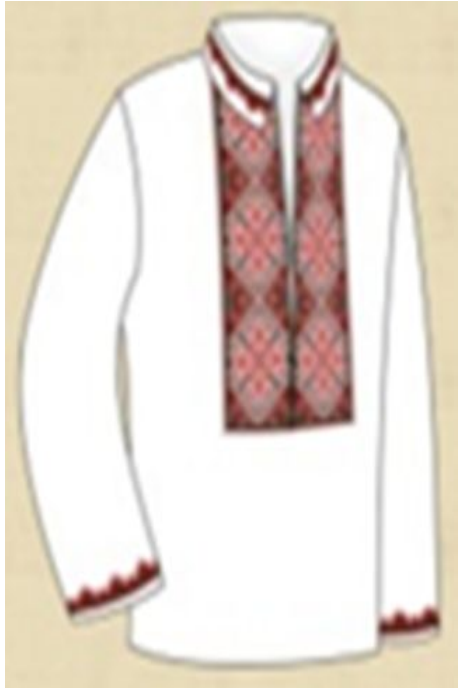

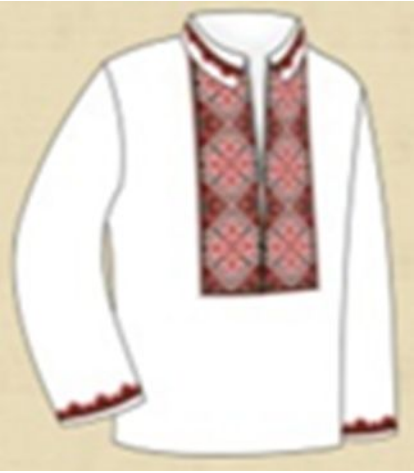

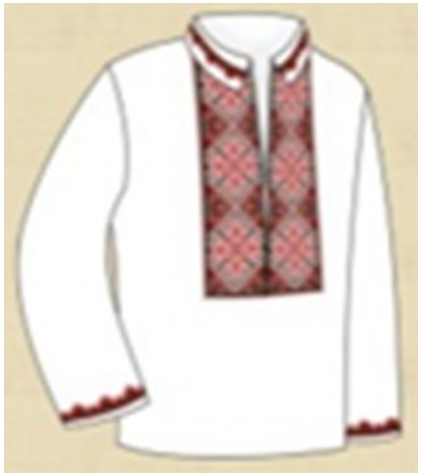

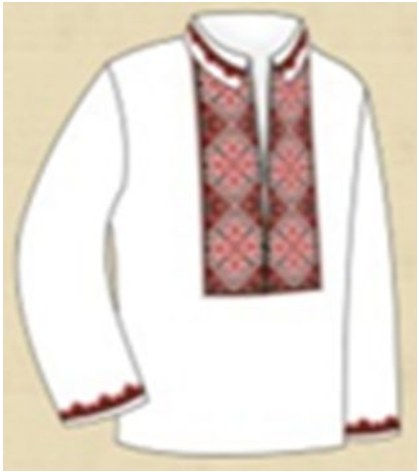

На больше, на меньше

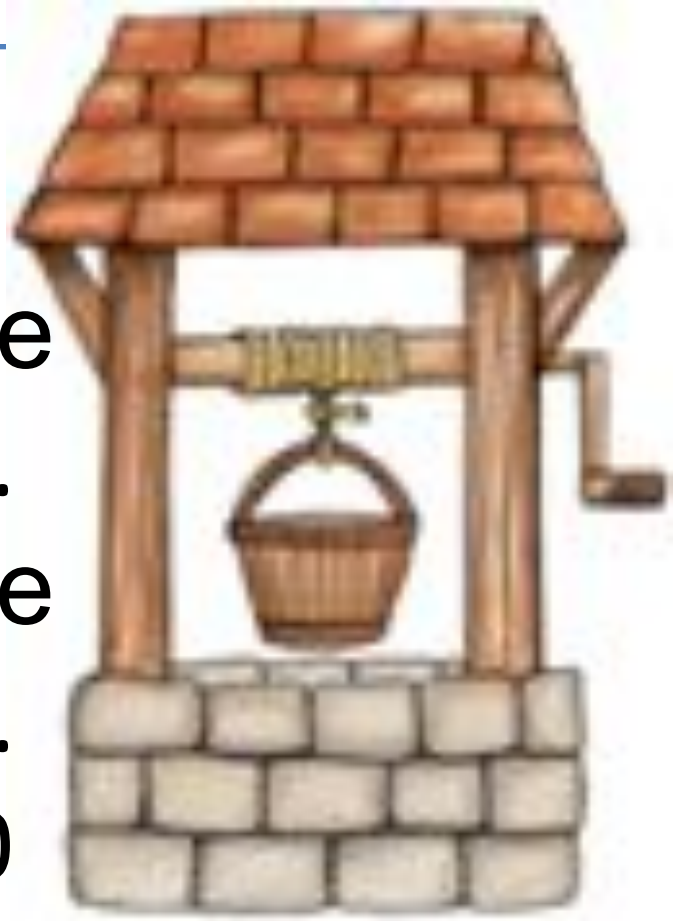

- Покажи число, которое меньше 4, но больше 2.
- Покажи число, которое больше 4, но меньше 6.
- Назови числа от 1 – 10 через одно.

Состав чисел

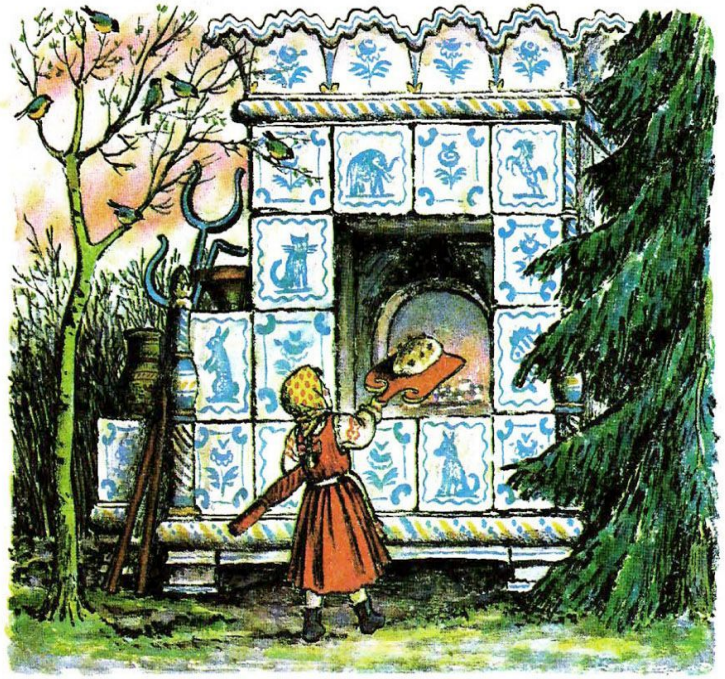

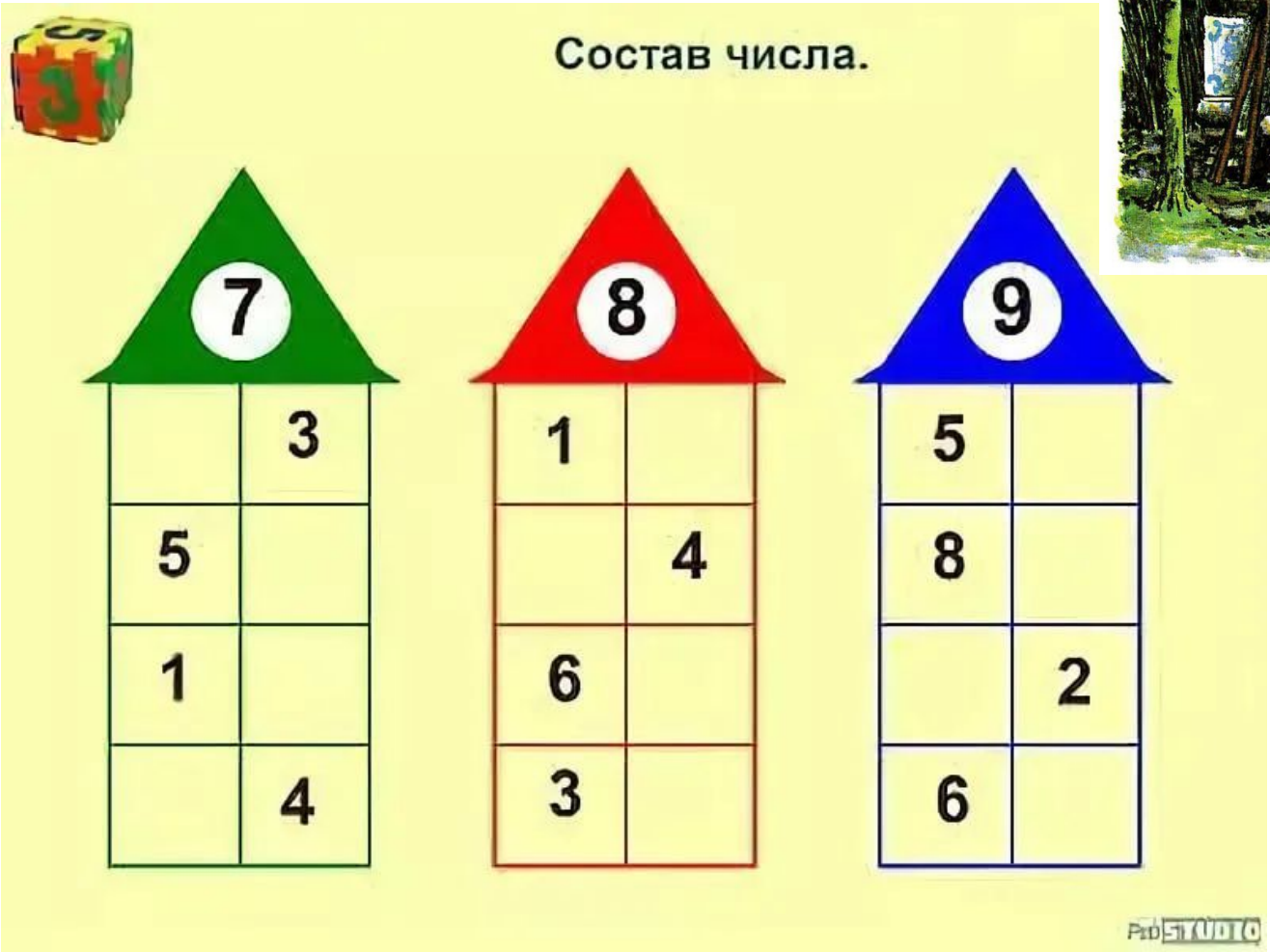

Сложение и вычитание

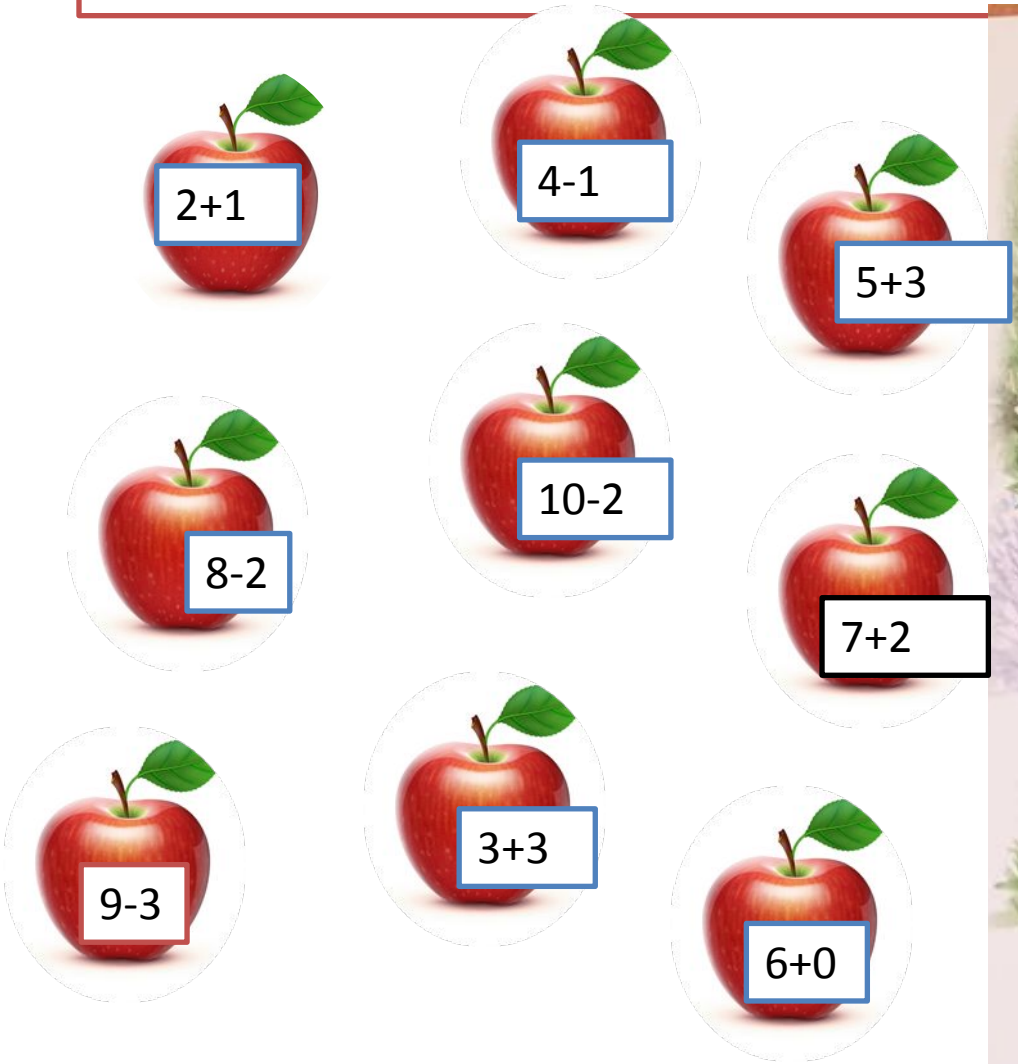

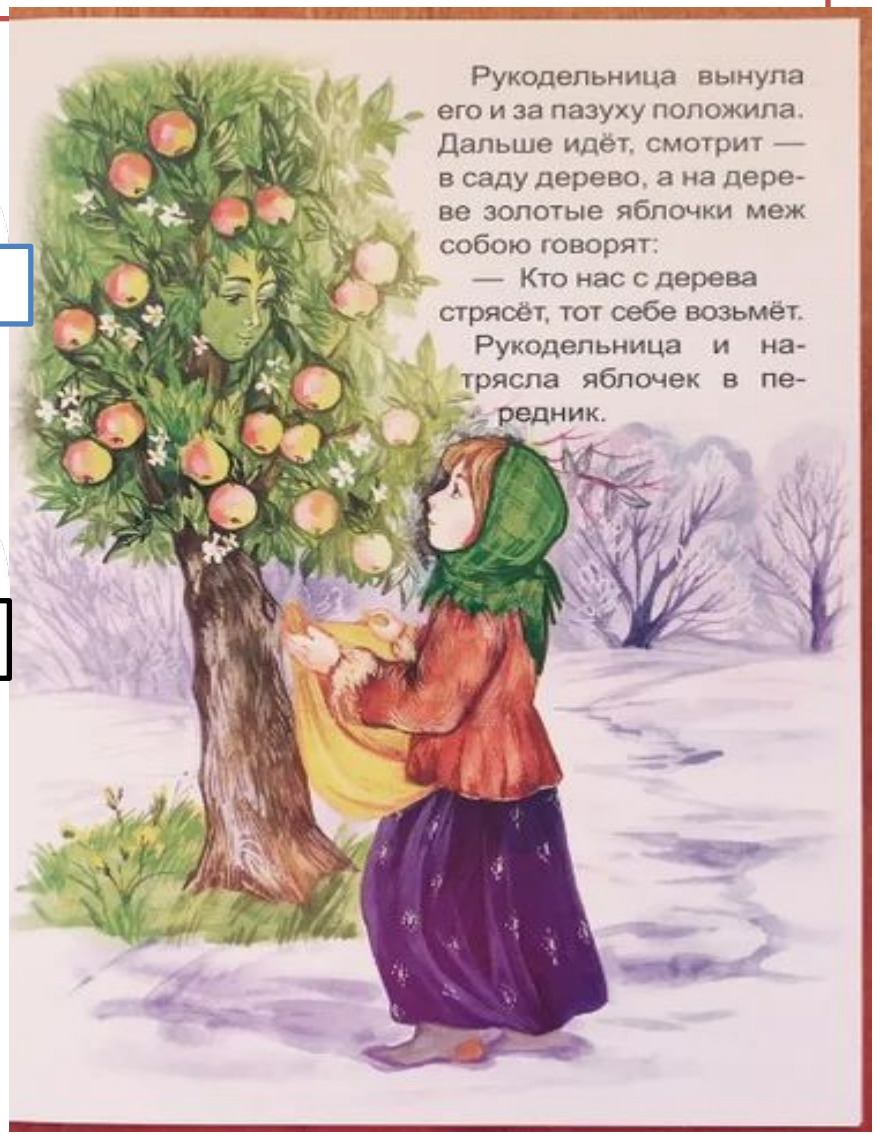

ФИЗМИНУТКА

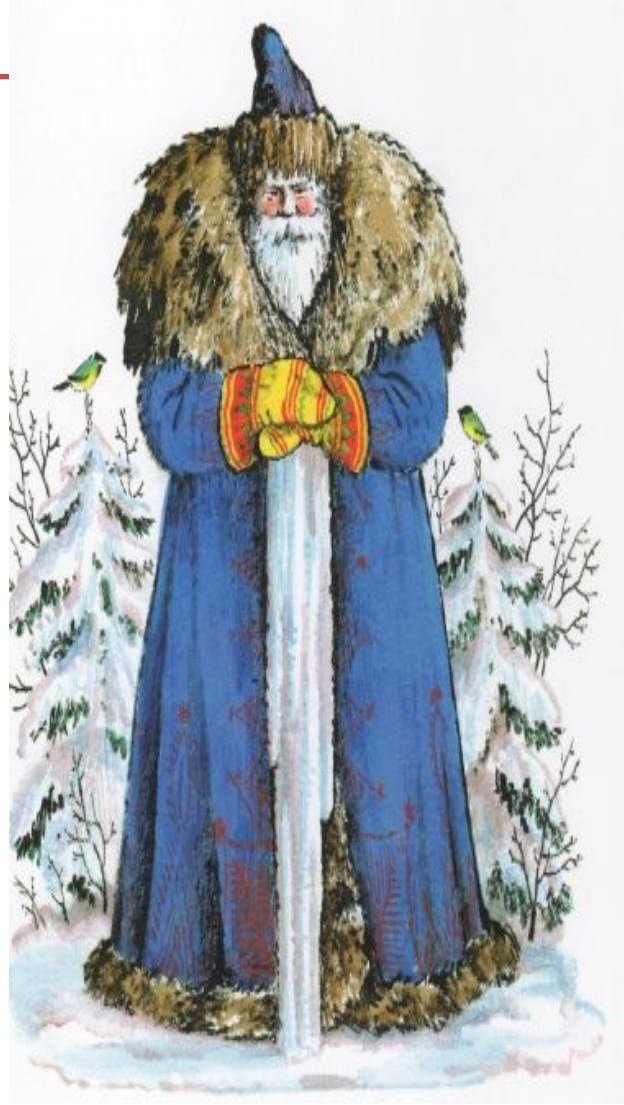

Я мороза не боюсь,

С ним я крепко подружусь.

Подойдёт ко мне мороз

Тронет руку, тронет нос.

Значит надо не зевать

Прыгать, бегать и играть.

Расположить числа в порядке возрастания

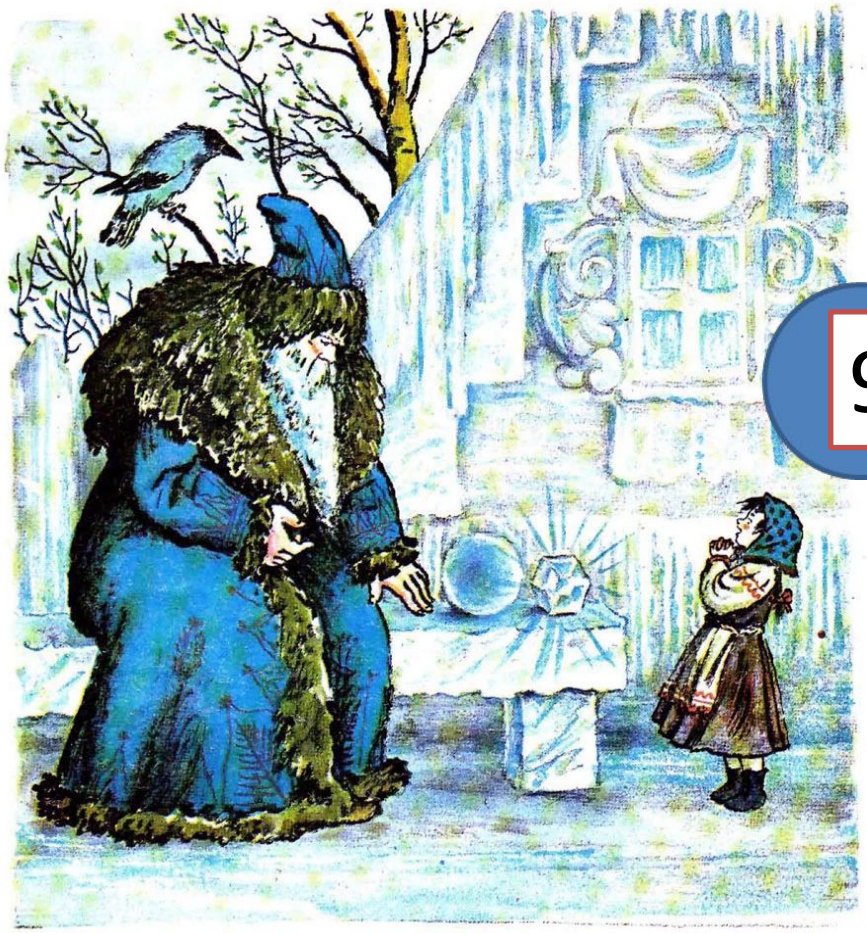

5

7

2

10

9

4

8

3

6

1

РАБОТА В ТЕТРАДИ

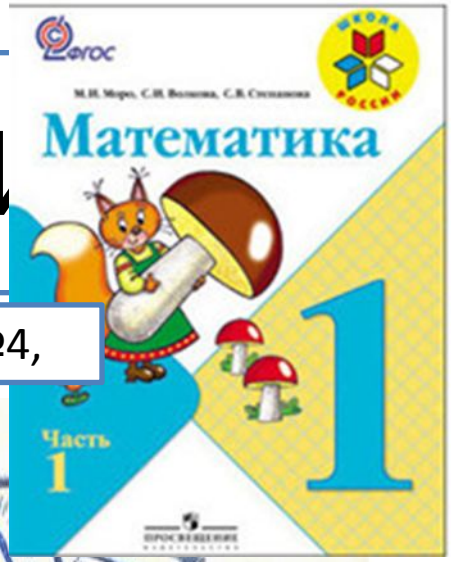

Решить задачи стр. 107 №4, №5

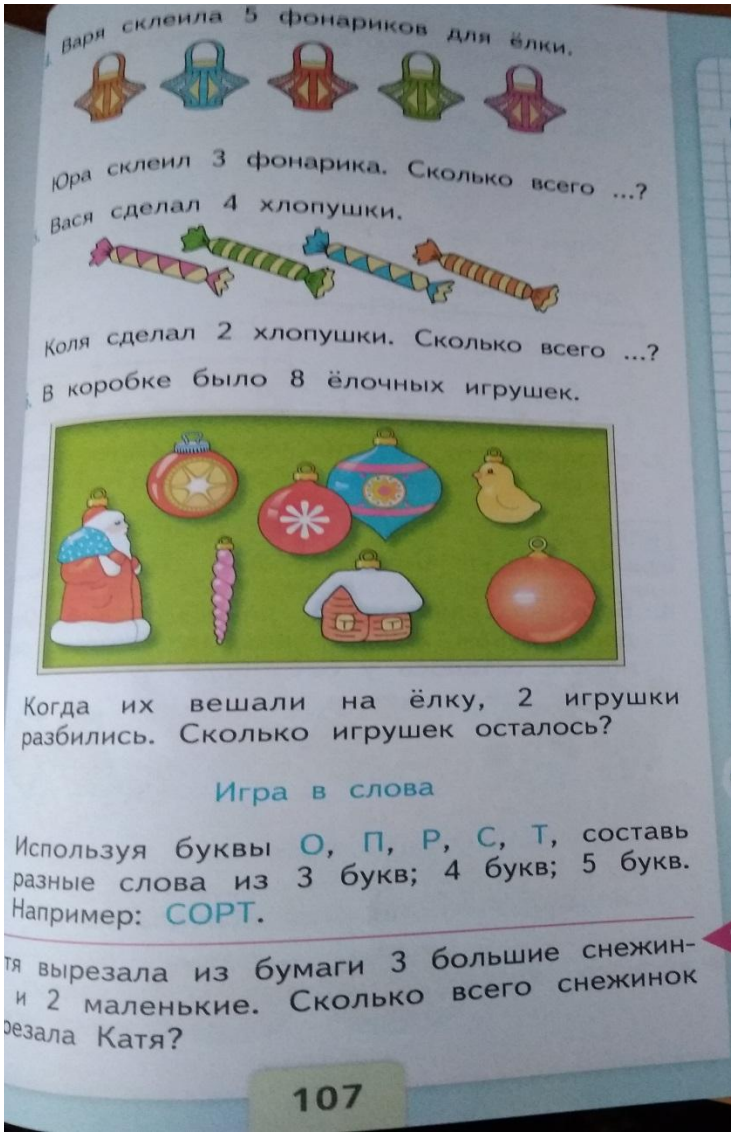

Варя склеила 5 фонариков для ёлки.

Юра склеил 3 фонарика. Сколько всего ...?

Вася сделал 4 хлопушки.

Коля сделал 2 хлопушки. Сколько всего ...?

В коробке было 8 ёлочных игрушек.

Когда их вешали на ёлку, 2 игрушки разбились. Сколько игрушек осталось?

Игра в слова

Используя буквы О, П, Р, С, Т, составь разные слова из 3 букв; 4 букв; 5 букв. Например: СОРТ.

тя вырезала из бумаги 3 большие снежин- и 2 маленькие. Сколько всего снежинок резала Катя?

107

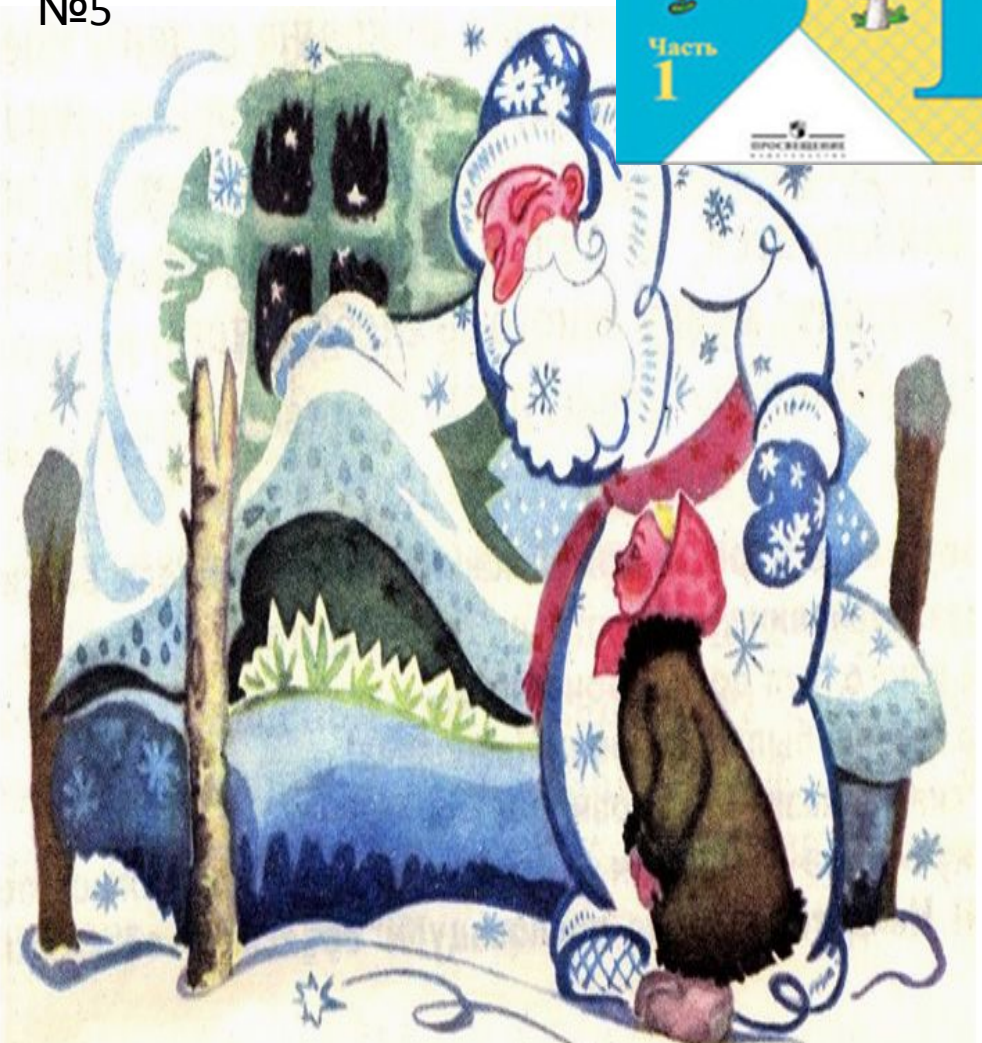

Самопроверка решения задач

- Задача. № 4.
- 5+3 = 8 (ф.)
- Ответ: 8 фонариков всего.

- Задача. №6
- 8- 2= 6(иг).
- Ответ: 6 игрушек осталось

Основы безопасности жизнедеятельности

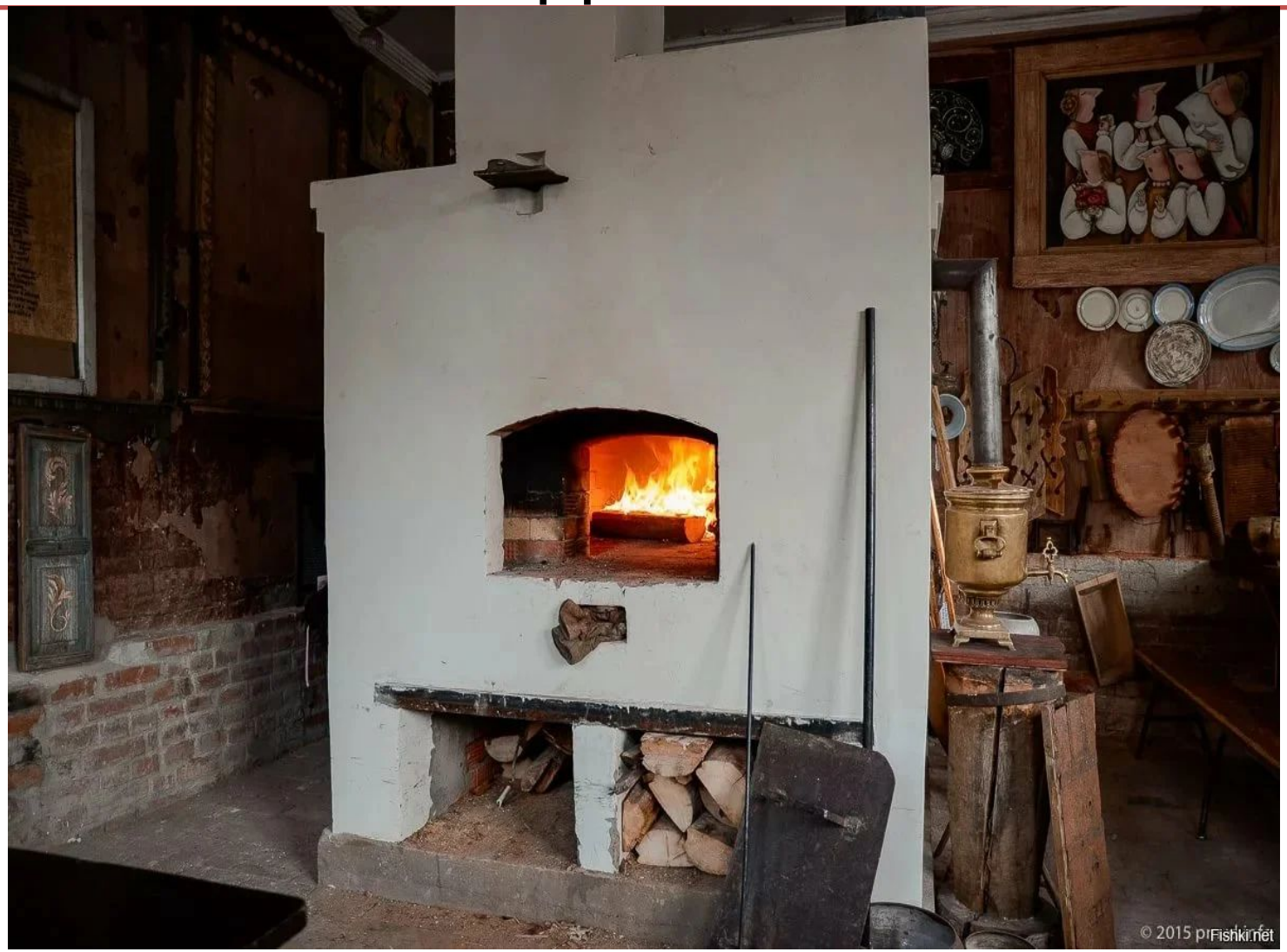

Итог урока. Рефлексия.

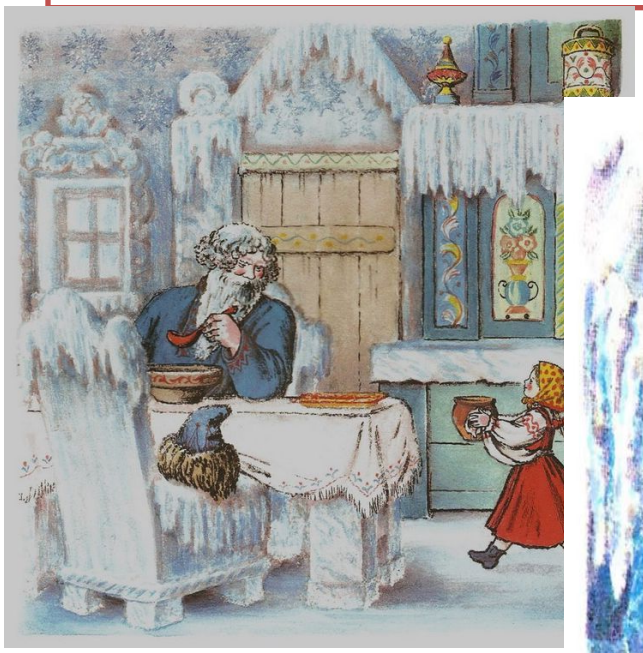

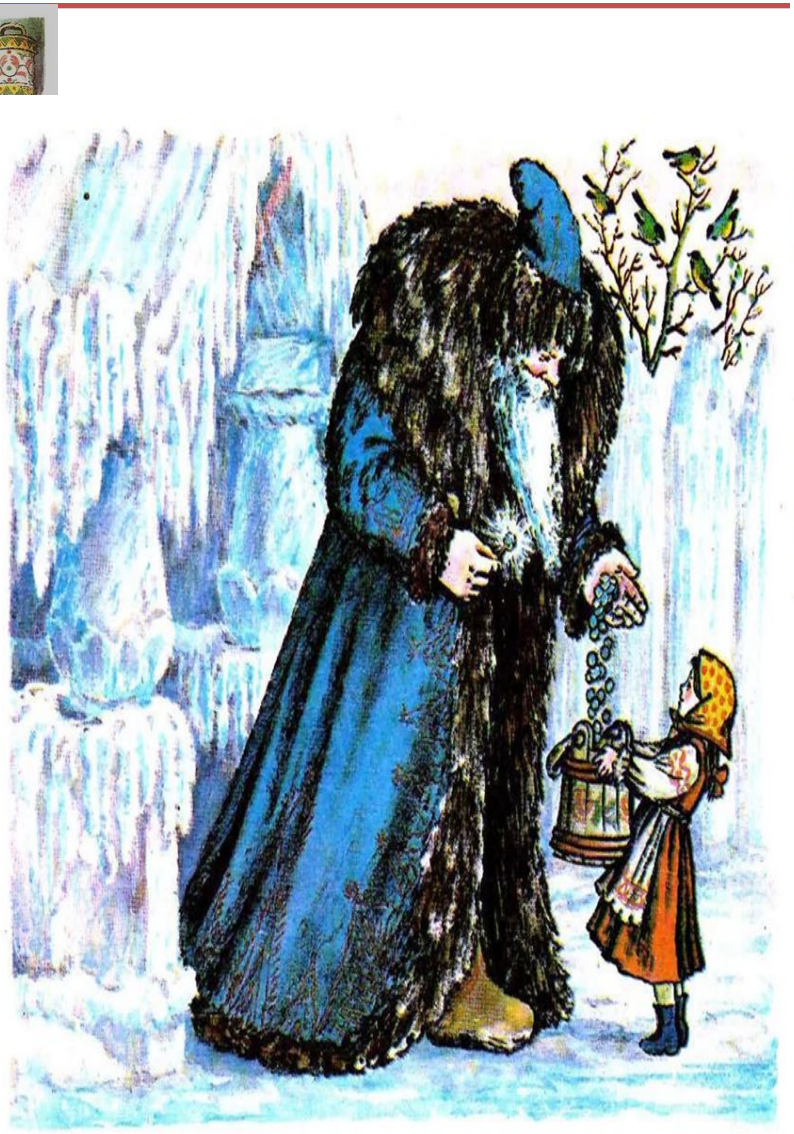

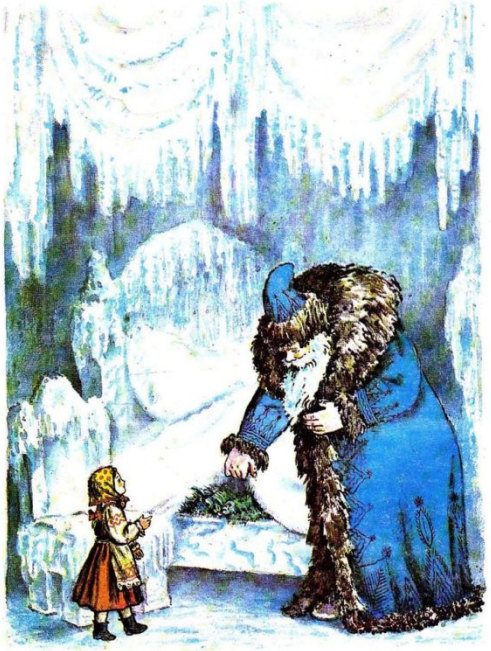