8 октября.
Классная работа.

УРОК № 25

УСТНЫЙ СЧЁТ

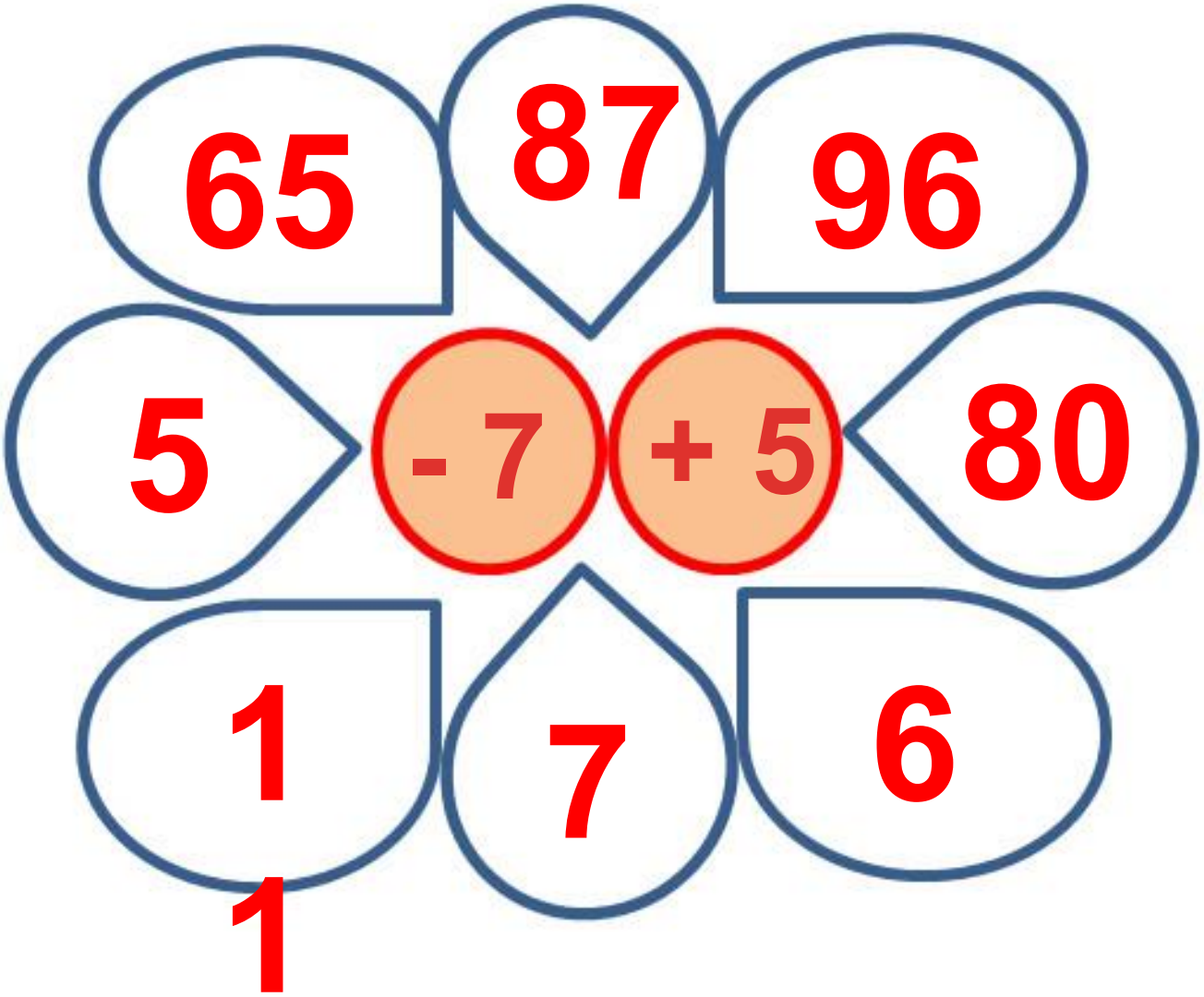

38 – 30 + 5 =	13
70 – 30 + 9 =	49
66 - 6 – 2 =	58
44 + 2 - 40 =	6

65
87
96
5
- 7
+ 5
80
1
7
6
1

Определи как расположены данные числа.

5 23 56 70 89

54 46 38 25 13

1. В порядке увеличения.
2. В порядке уменьшения

Сколько чисел называют при счёте между числами

56 и 61 ?

56 ...?...

61

4 числа

6 чисел

5 чисел

3 числа

Какое время показывают часы?

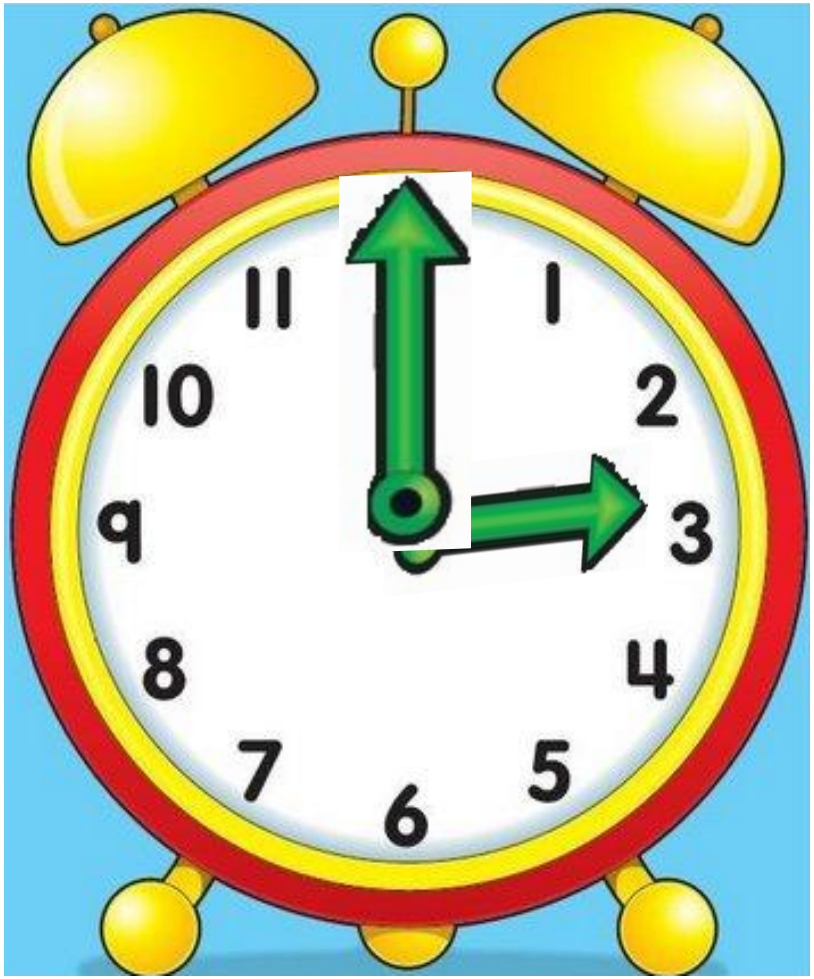

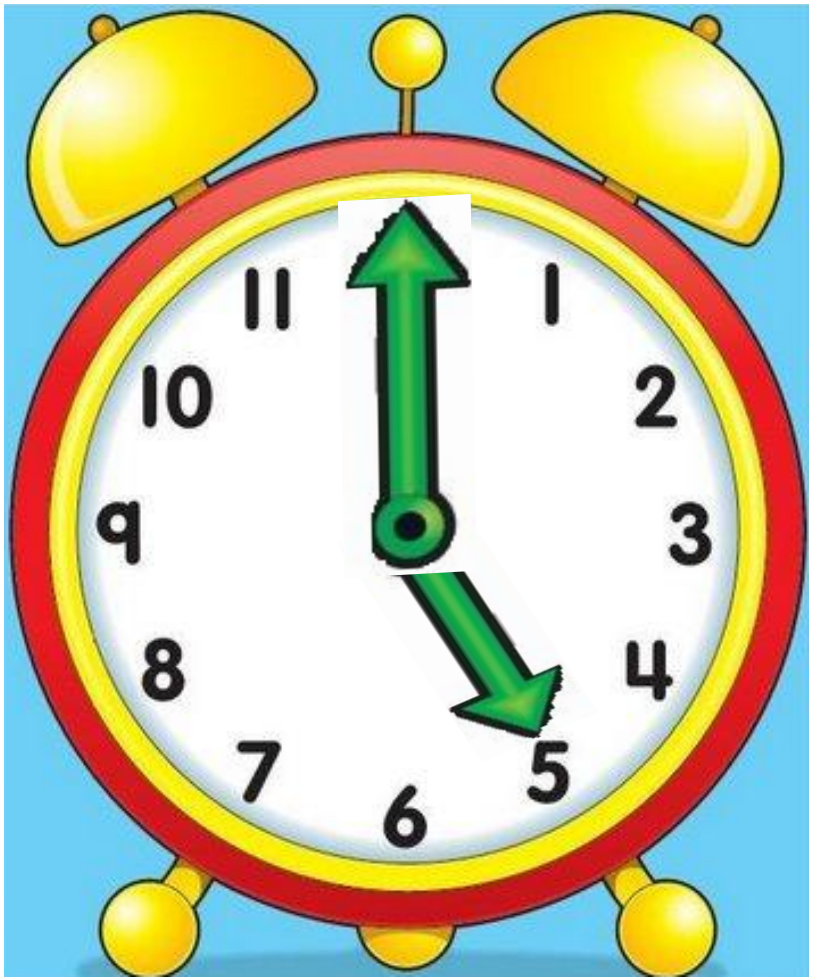

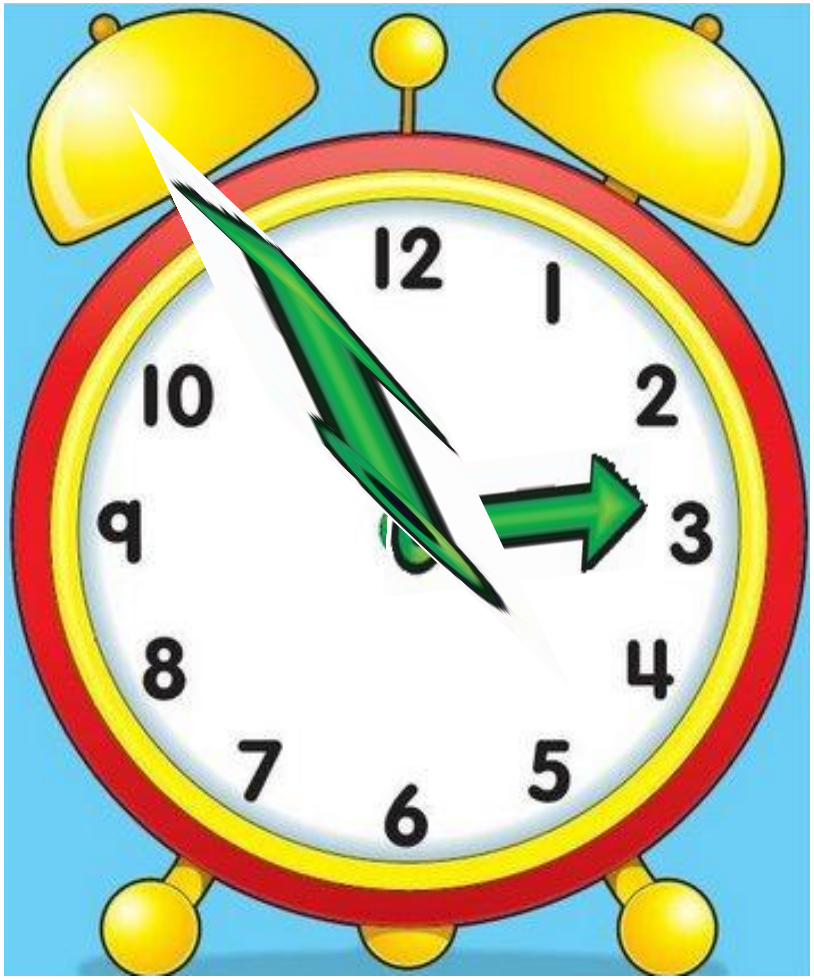
12
1
2
3
4
5
6
7
8
9
10

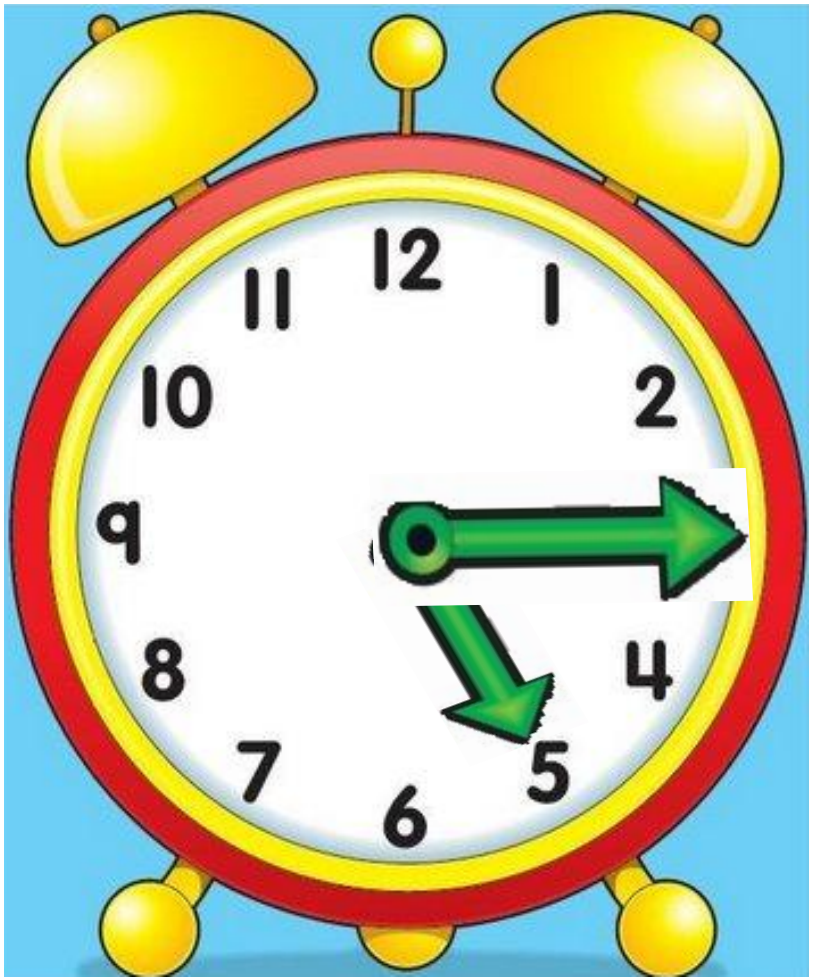
12
1
2
4
5
6
7
8
9
10
11

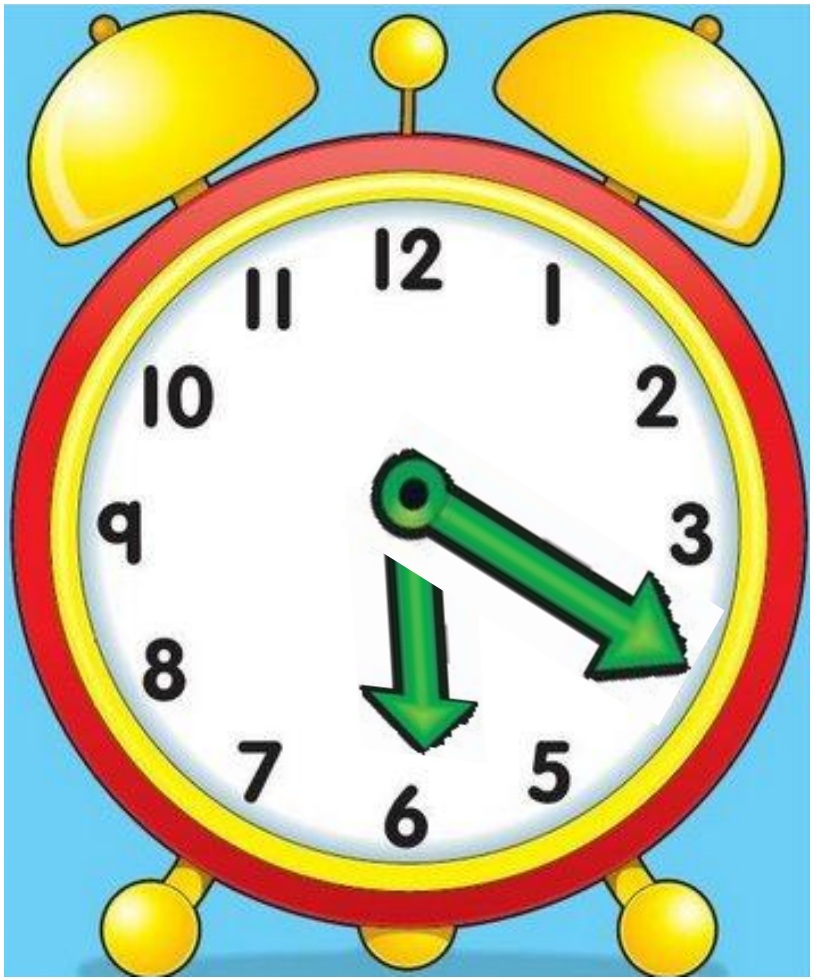
12
1
2
3
5
6
7
8
9
10
11

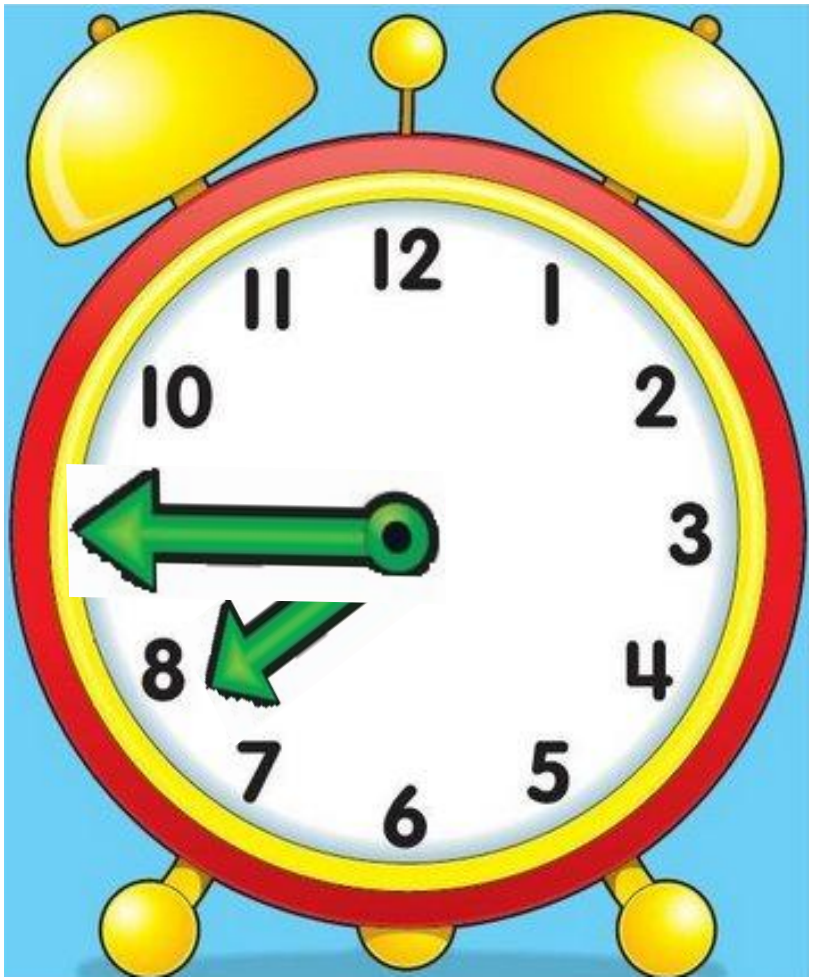
12
1
2
3
4
5
6
7
8
10
11

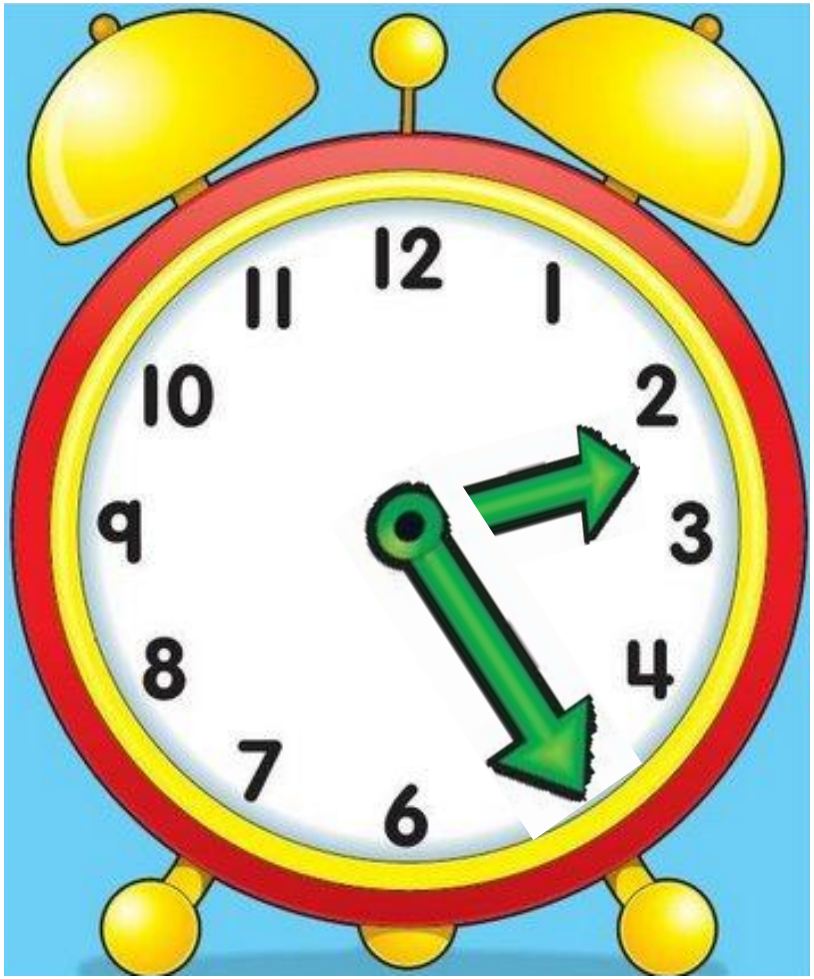
12
1
2
3
4
6
7
8
9
10
11

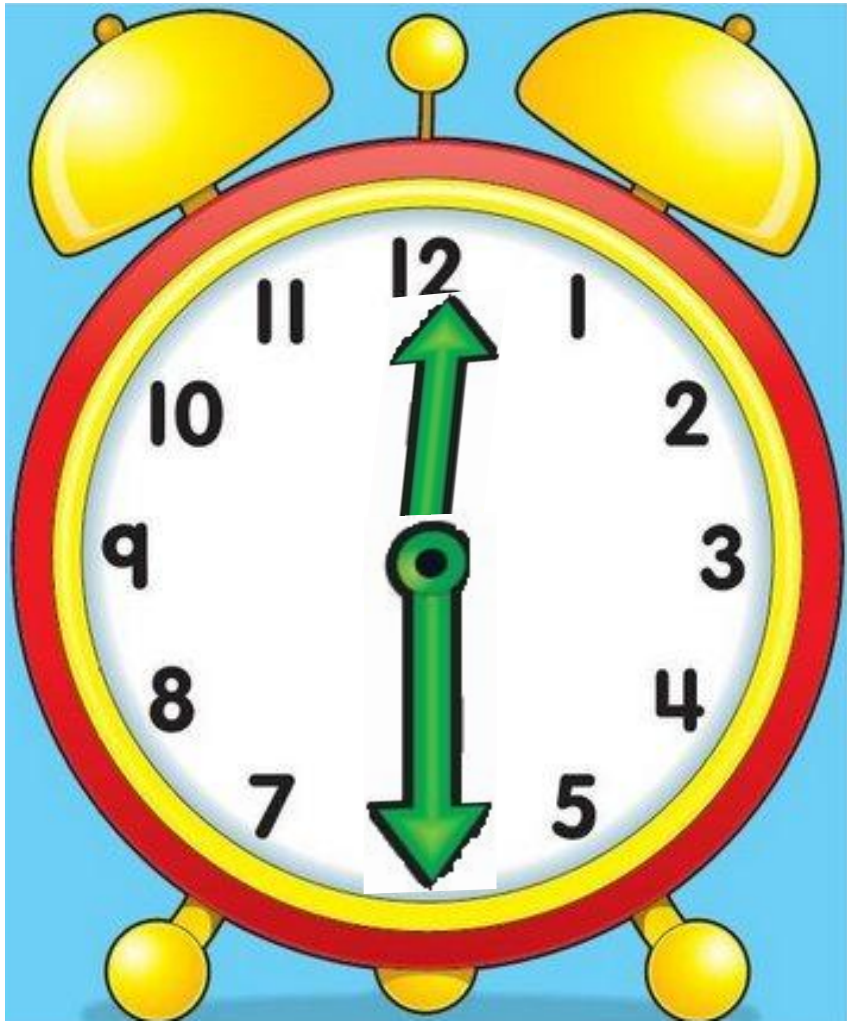
12
1
2
3
4
5
7
8
9
10
11

Было - ?

Уехало – 6 машин

Осталось- 10 машин

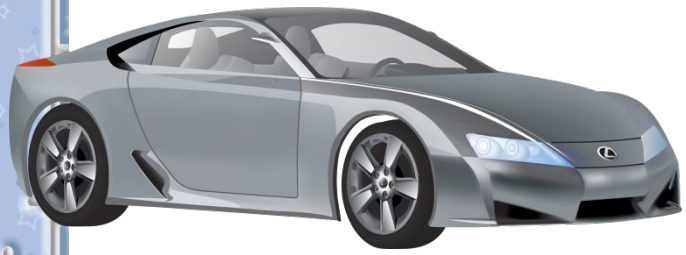

10 + 6 = 16

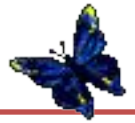

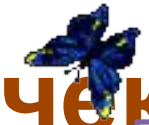

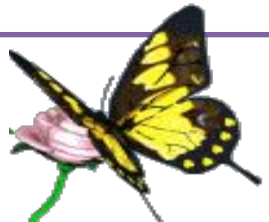

Было – 14 бабочек

Улетело – ?

Осталось- 10 бабочек

14 -10 = 4

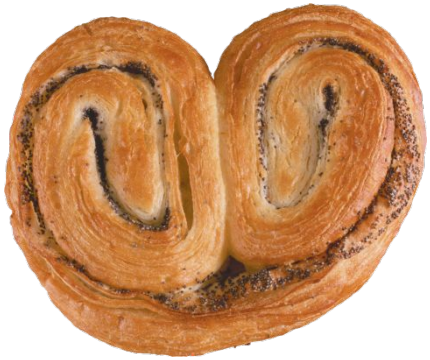

Было - ?

Съели – 7 булочек

Осталось- 20 булочек

20 + 7 = 27

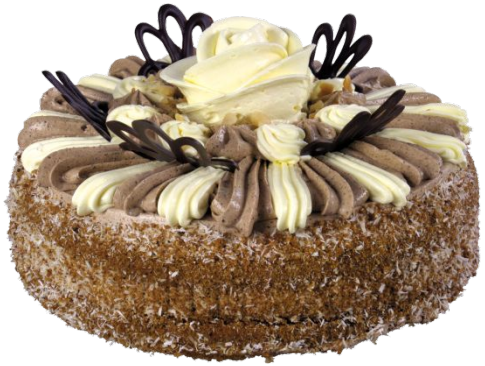

Было – 45 торто

Продали – ?

Осталось- 10 тортов

45 - 10 = 35

Какая фигура здесь лишняя?

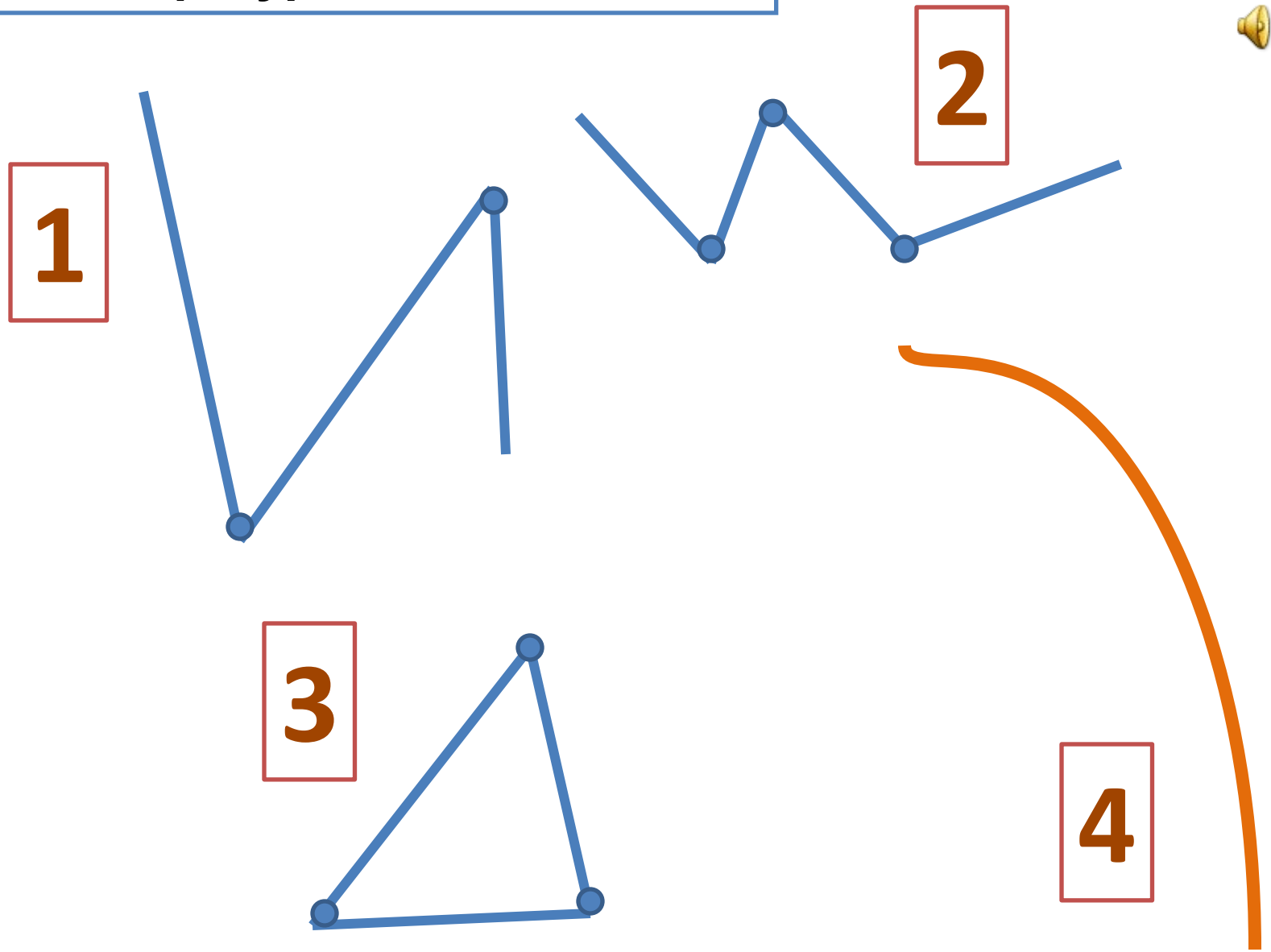

ЗАДАНИЯ НА СМЕКАЛКУ

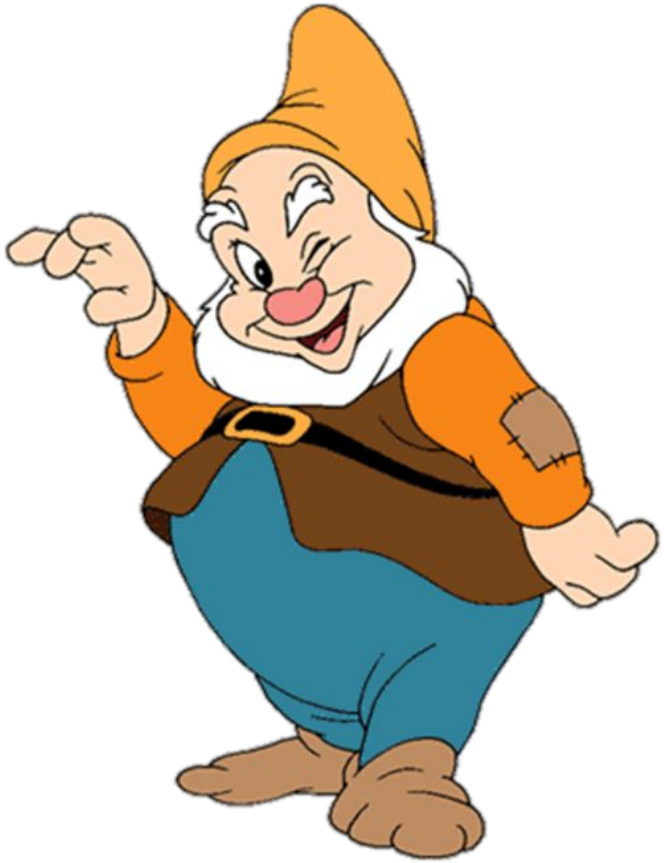

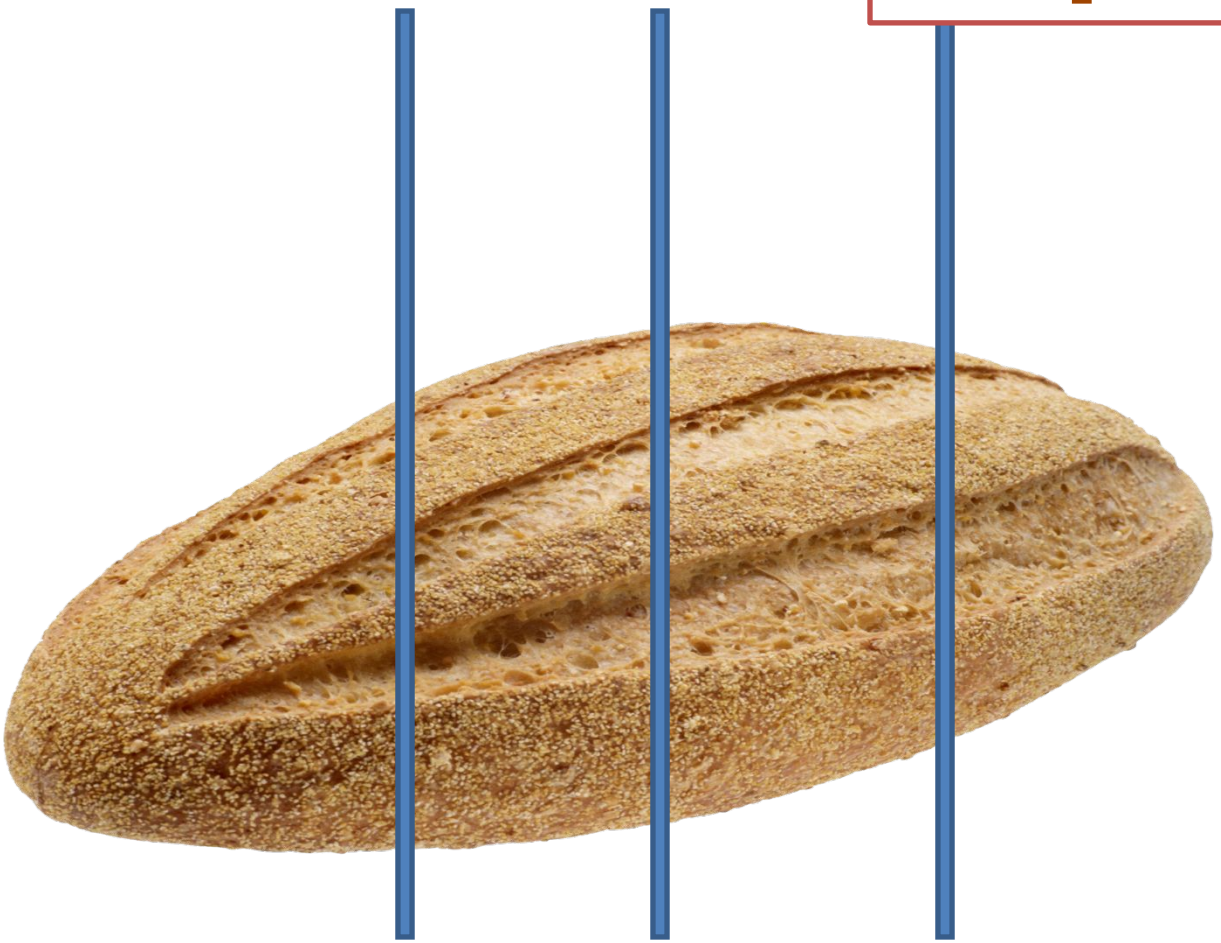

Сколько надо сделать разрезов, чтобы разделить батон на 4 части?

3 разреза