Математика
2 класс. III четверть.

Тема: СЛОЖЕНИЕ И ВЫЧИТАНИЕ В ПРЕДЕЛАХ 100.

(Урок-путешествие. Обобщающий урок.)

- Вопросы:

  1. Чему равна сумма чисел 20 и 40?

  2. Чему равна разность чисел 54 и 4?

  3. Подумайте, какое число на 2 меньше, чем 40?

  4. Какое число на 3 больше, чем 12?

  5. Увеличьте число 7 на 9.

  6. Уменьшите число 51 на 30.

  7. 12+12.

  8. 19+9.

  9. 68-38.

ЛЕСОВИЧОК

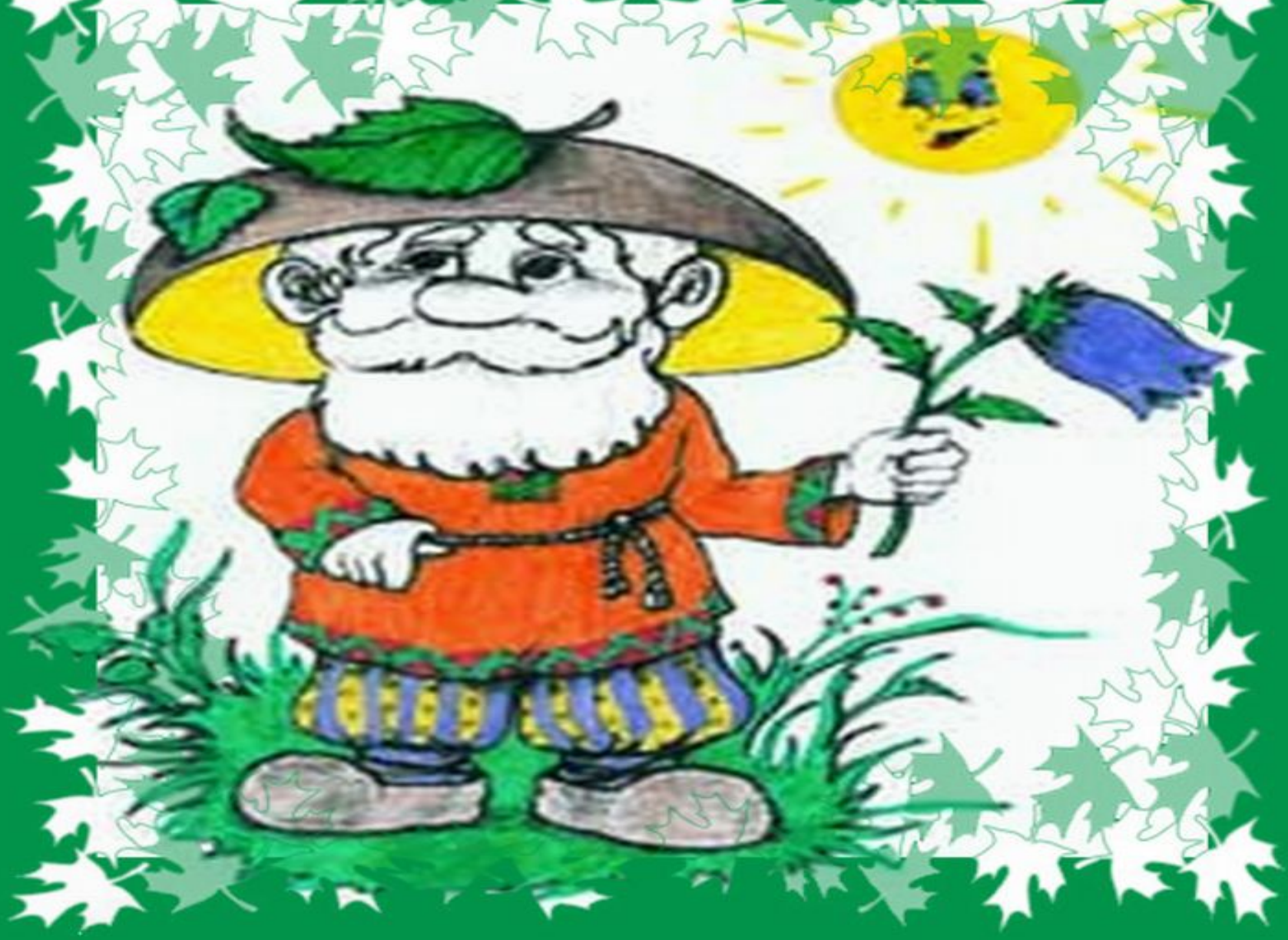

Реши примеры и запиши в столбик:

- 54+26= 81+17=
- 65-46= 76-68=
- 14+55= 46-32=

Здравствуй, лес, необычный лес,
Полный сказок и чудес!
Ты о чём шумишь листвою
Ночью тёмной, грозовою?
Кто в глуши твоей таится?
Что за зверь? Какая птица?
Всё открой, не утаи,
Ты же видишь, мы свои!

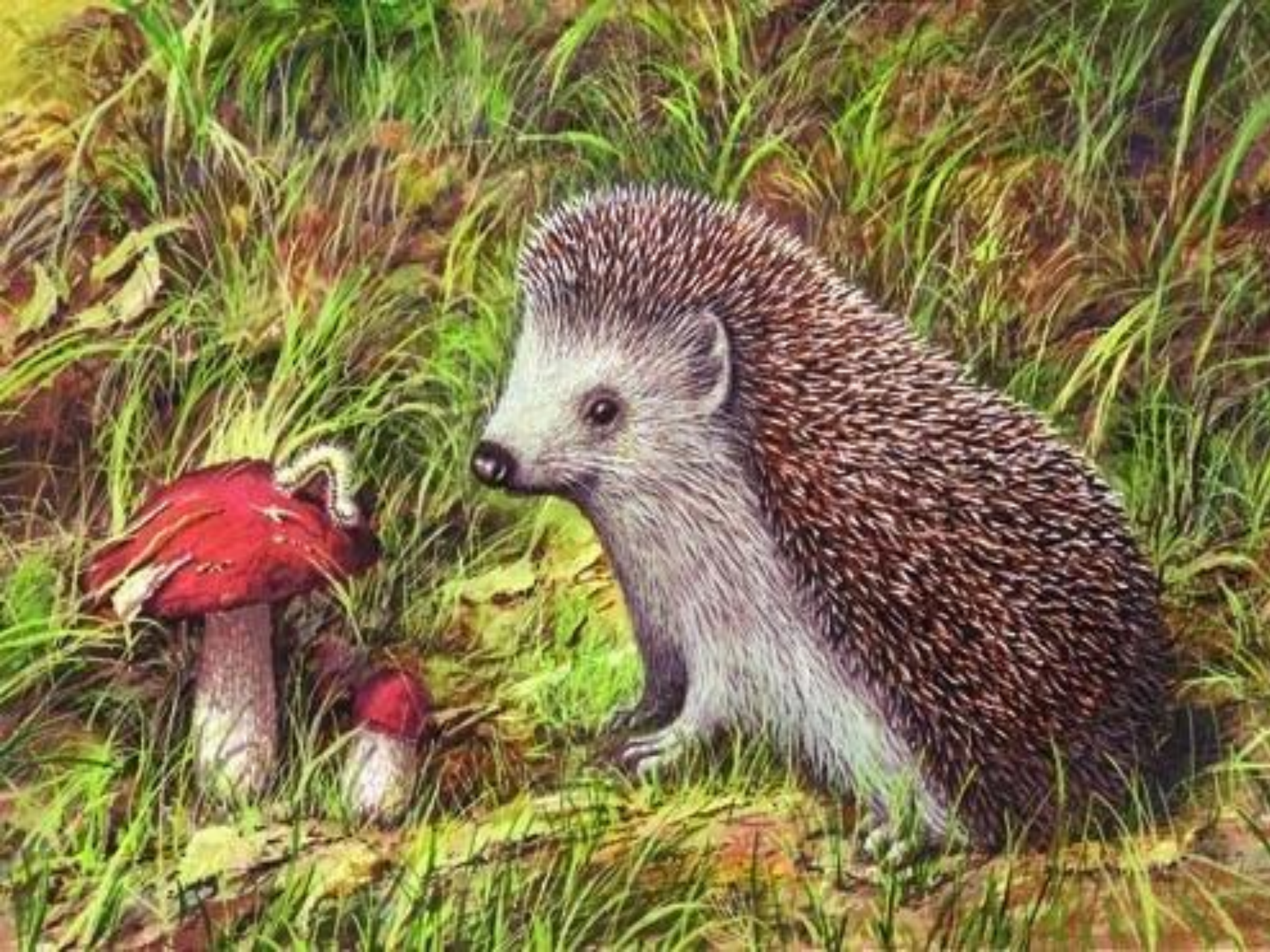

$$\begin{array}{r} 59 \\ + \\ 23 \\ \hline \end{array}$$

$$\begin{array}{r} 15 \\ + \\ 57 \\ \hline \end{array}$$

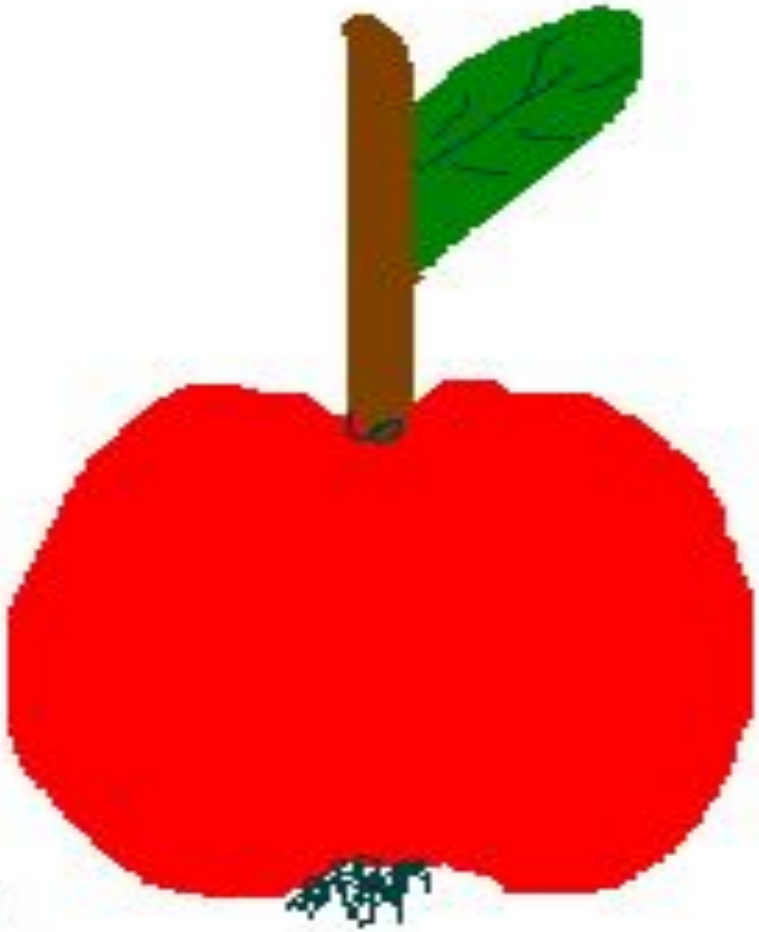

$$\begin{array}{r} 61 \\ - \\ 27 \\ \hline \end{array}$$

$$\begin{array}{r} 82 \\ + \\ 34 \\ \hline \end{array}$$

$$\begin{array}{r} 40 \\ - \\ 23 \\ \hline \end{array}$$

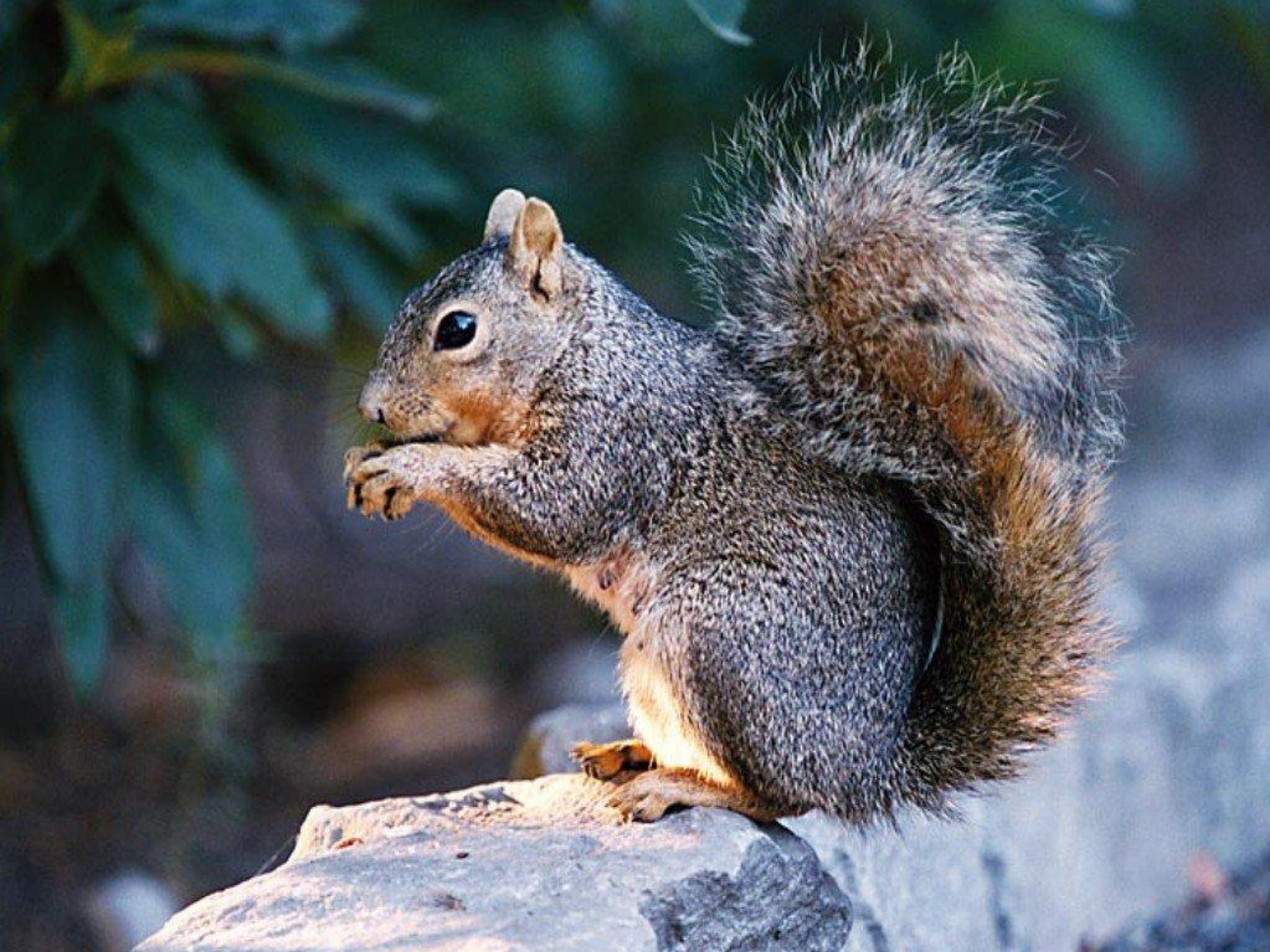

Белочка собрала 25 грибов, а бельчата 15. Из всех собранных грибов 3 оказались несъедобными. А сколько же съедобных грибов оказалось в корзине?

Решение задачи:
(Способ I)

(25+15)-3=37 (г.)

Ответ: 37 грибов

Решение задачи:
(Способ II)

1) 25-3=22 (г.)

2) 22+15=37 (г.)

Ответ: 37 (г.)

Глазки видят всё вокруг,
Обведу я ими круг,
Глазкам видеть всё дано,
Где окно, а где крыльцо,
Обведу я снова круг,
Посмотрю на мир вокруг!

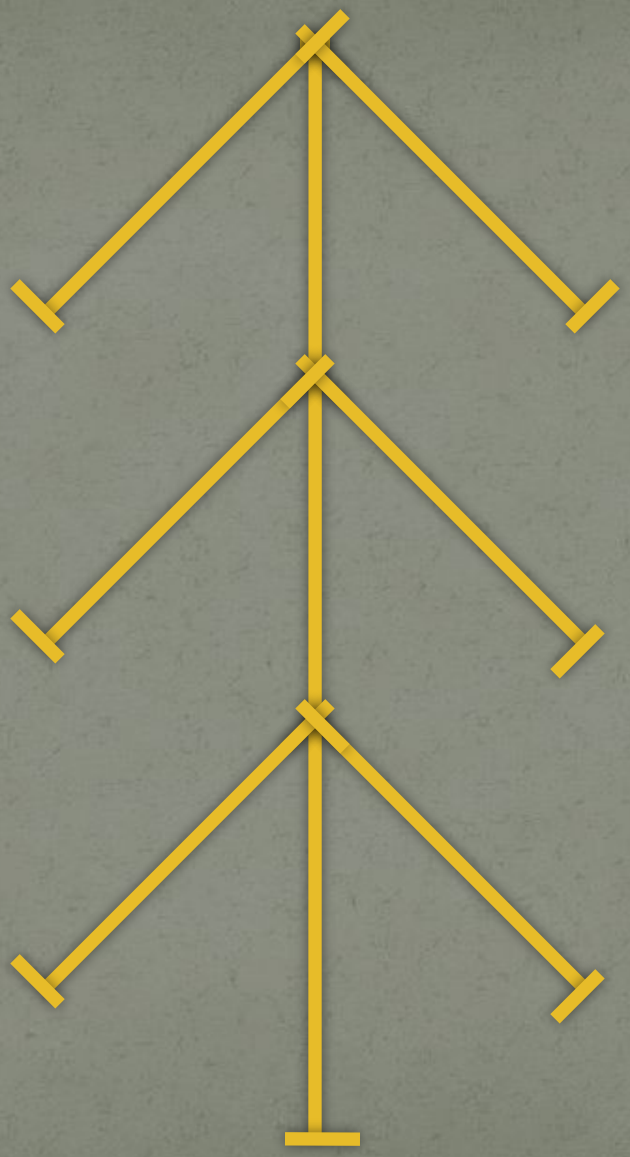

Трудна была ко мне дорога,
Но вы с ней справились, друзья,
Каких талантливых детишек
В своём лесу встречаю я!