Урок математики
2 класс

Прямой угол

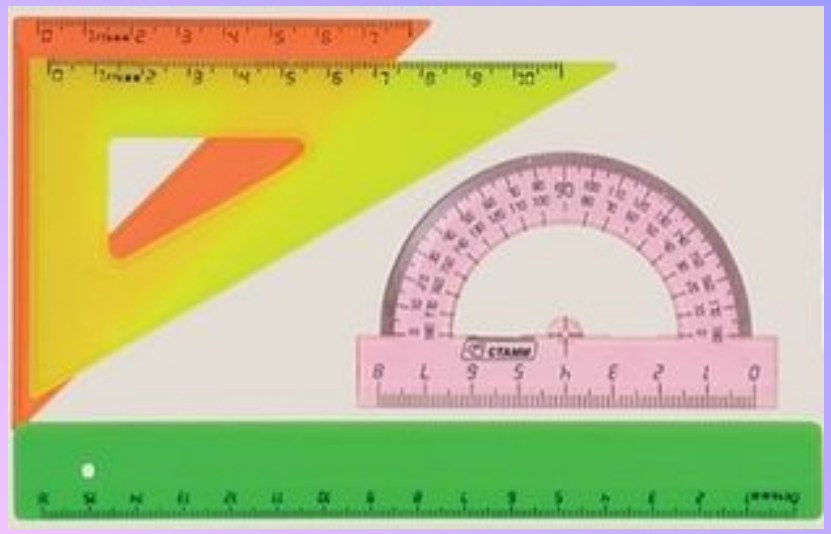

Ну-ка проверь, дружок,
Ты готов начать урок?
Все ль на месте
Все ль в порядке,
Ручка, книжка и тетрадка?
Все ли правильно сидят?
Все ль внимательно глядят?
Каждый хочет получать
Только лишь оценку «5».

Устный счёт

Уменьшаемое	70	26	42	80	98
Вычитаемое	4	6	12	70	57
Разность	66	20	30	10	41

Чтобы найти уменьшаемое, нужно к вычитаемое прибавить разность.

Чтобы найти вычитаемое, нужно из уменьшаемого вычесть разность.

Устный счёт

В саду росли 2 березы, 4 яблони, 5 вишен. Сколько всего фруктовых деревьев росло в саду?

9 фруктовых деревьев

Сестре 9 лет, брату 3 года. На сколько сестра будет старше брата через пять лет?

на 6 лет сестра старше брата

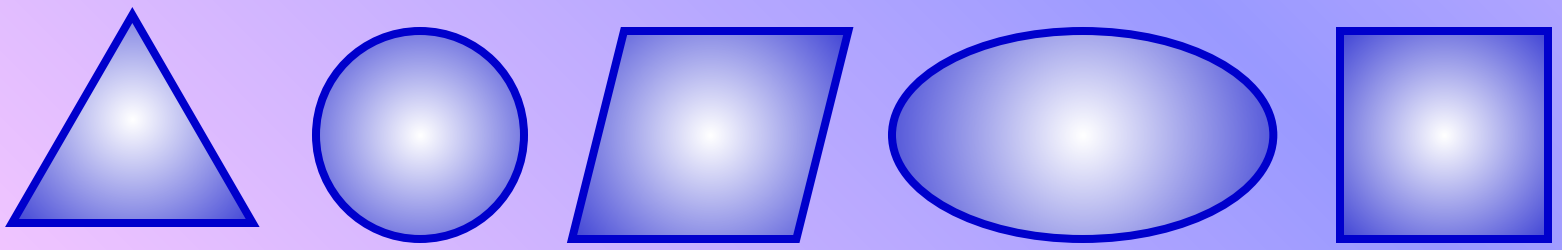

Какие бывают углы?

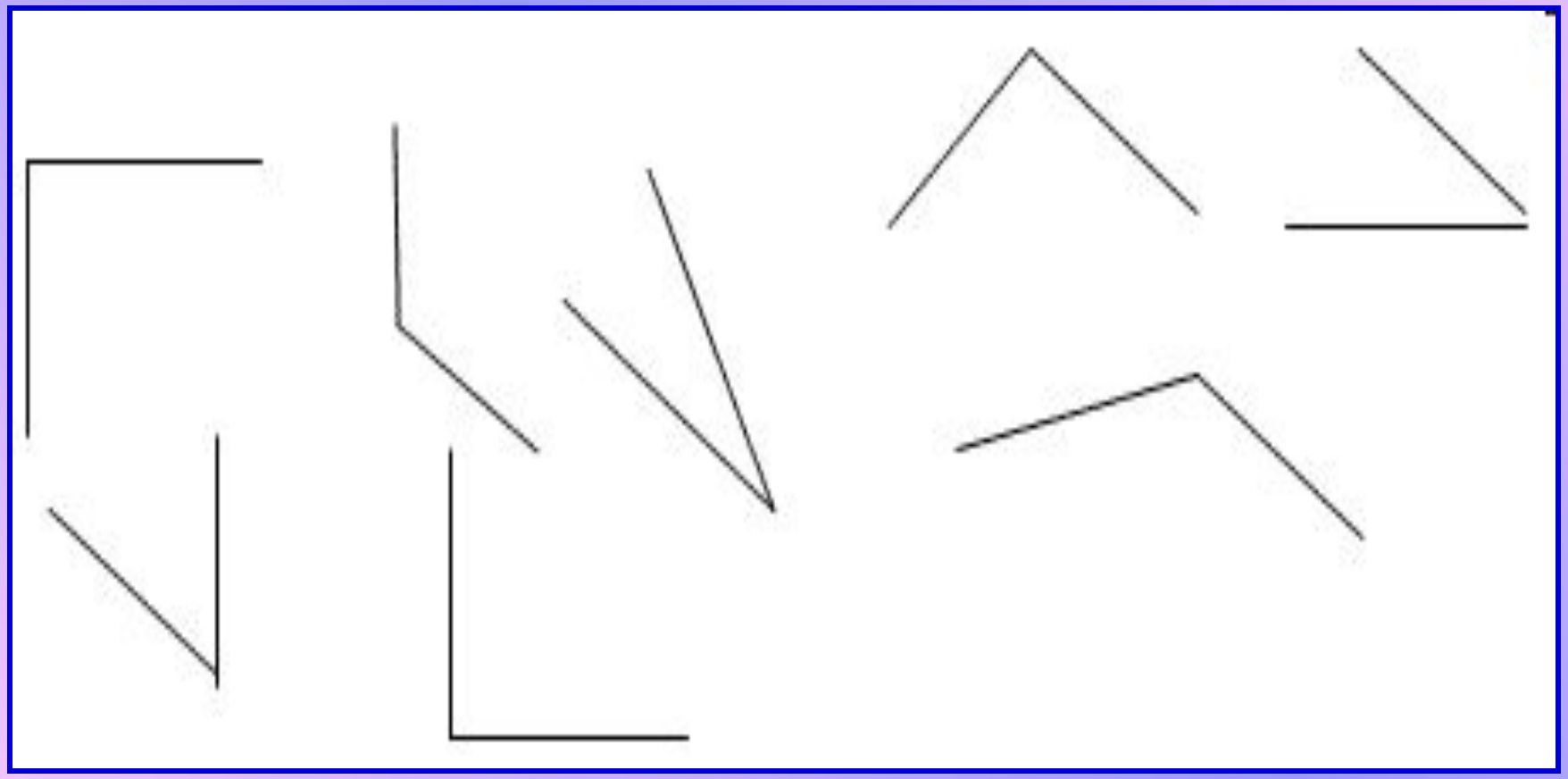

Модель прямого угла

Шаг № 1

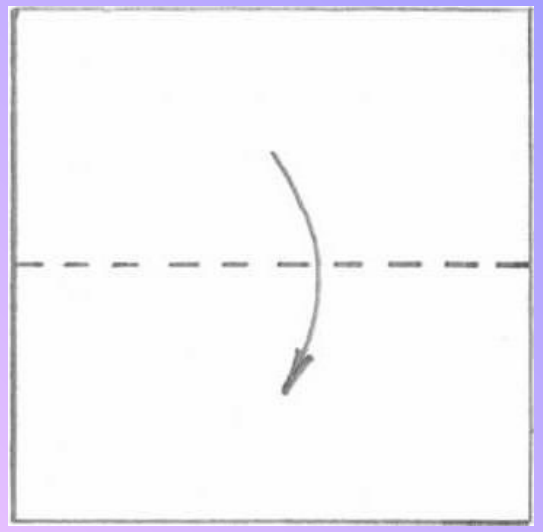

Шаг № 2

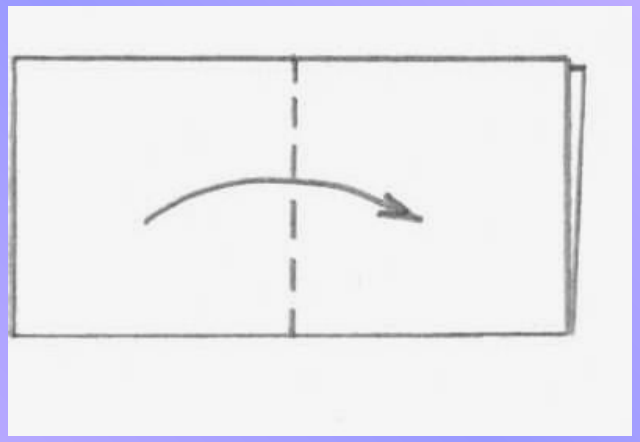

Шаг № 3

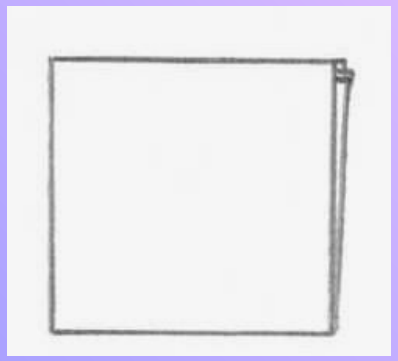

Модель прямого угла

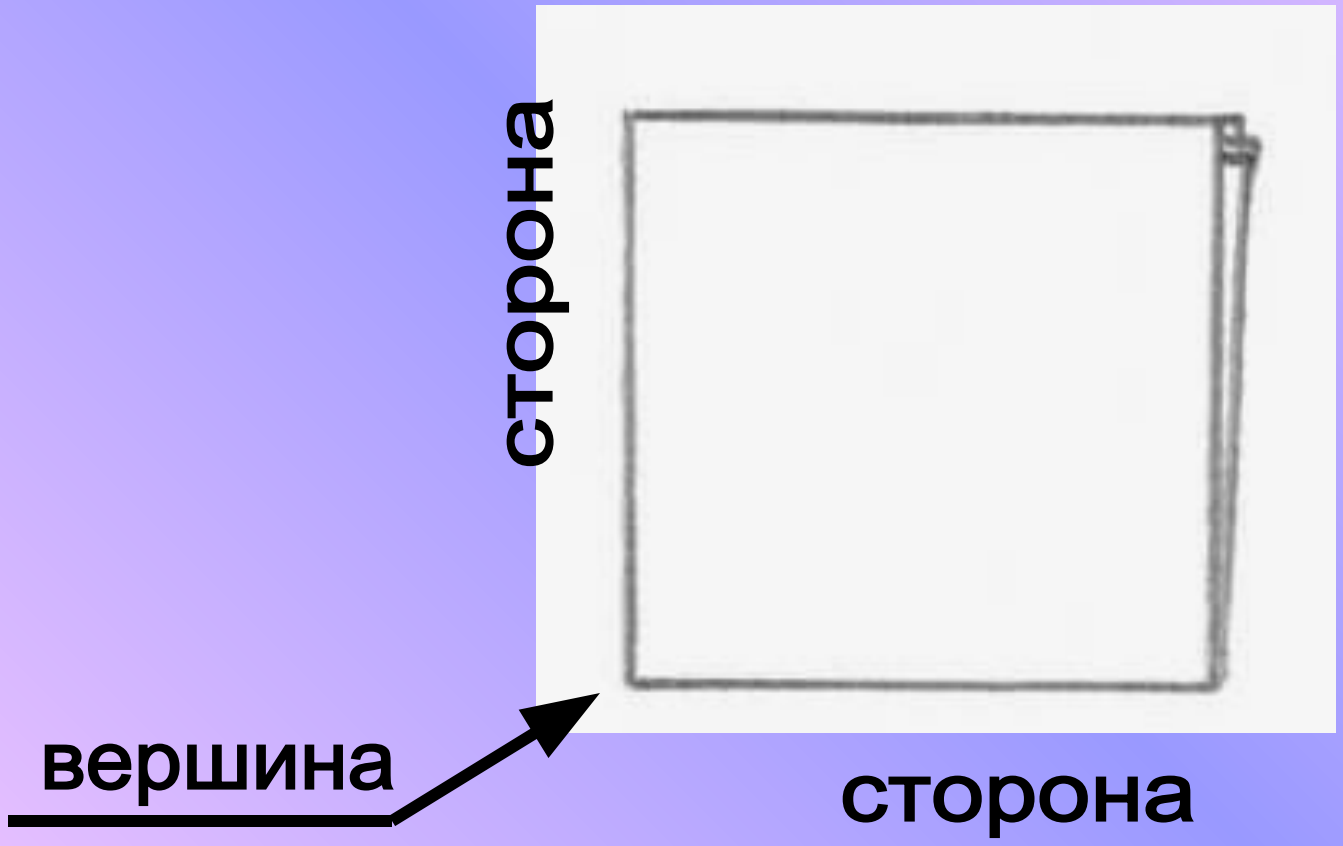

Модель прямого угла

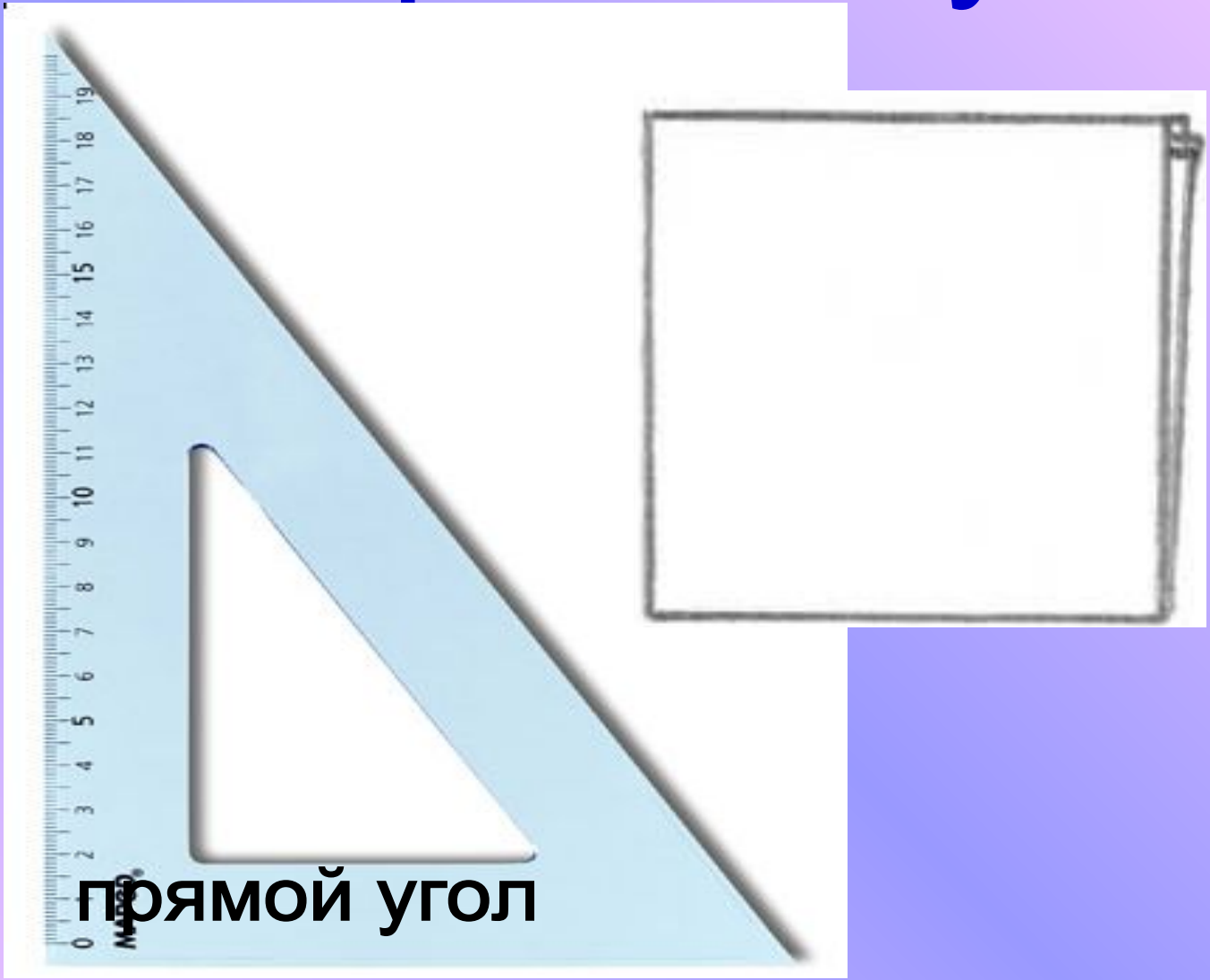

Модель прямого угла

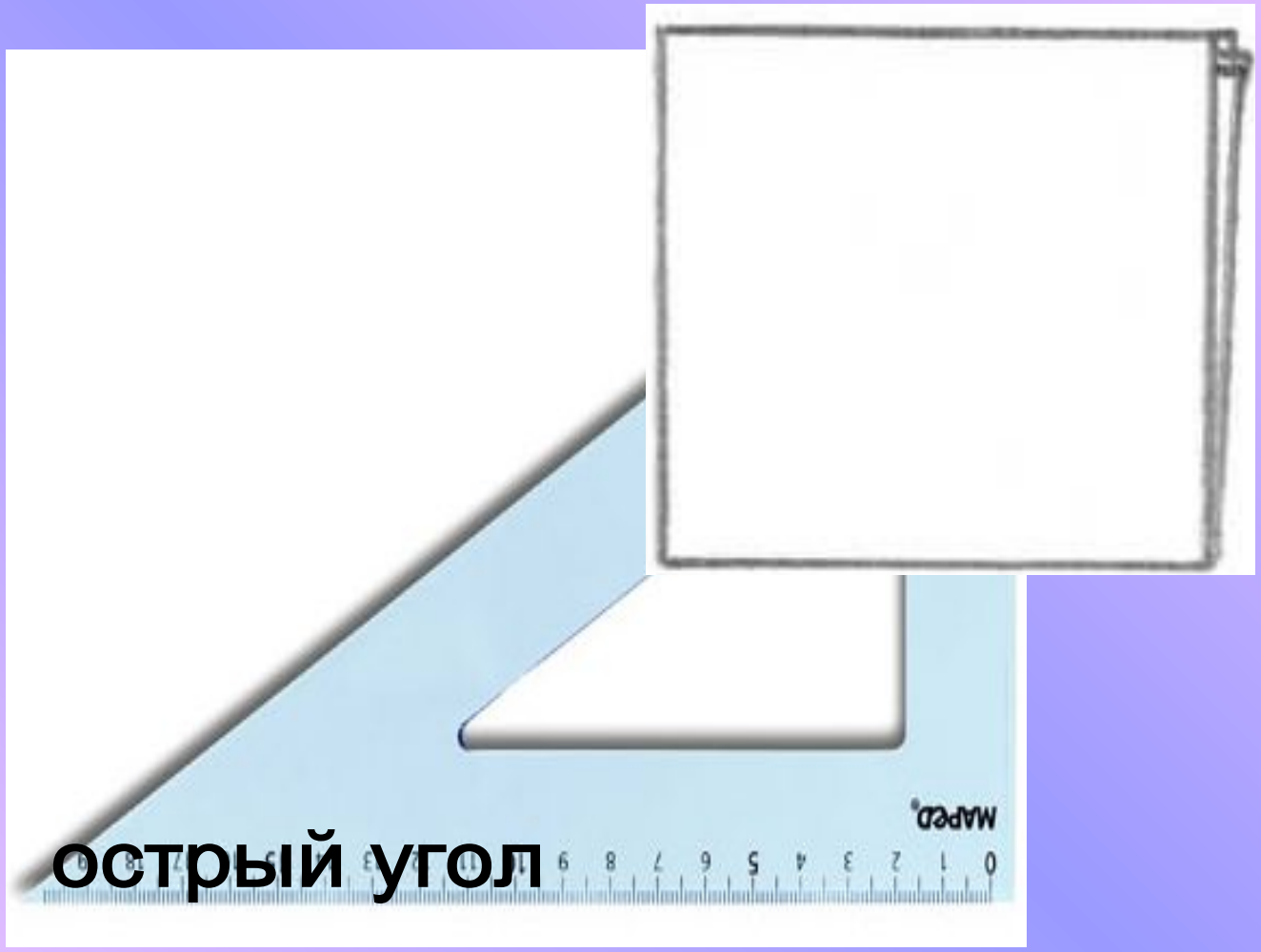

Модель прямого угла

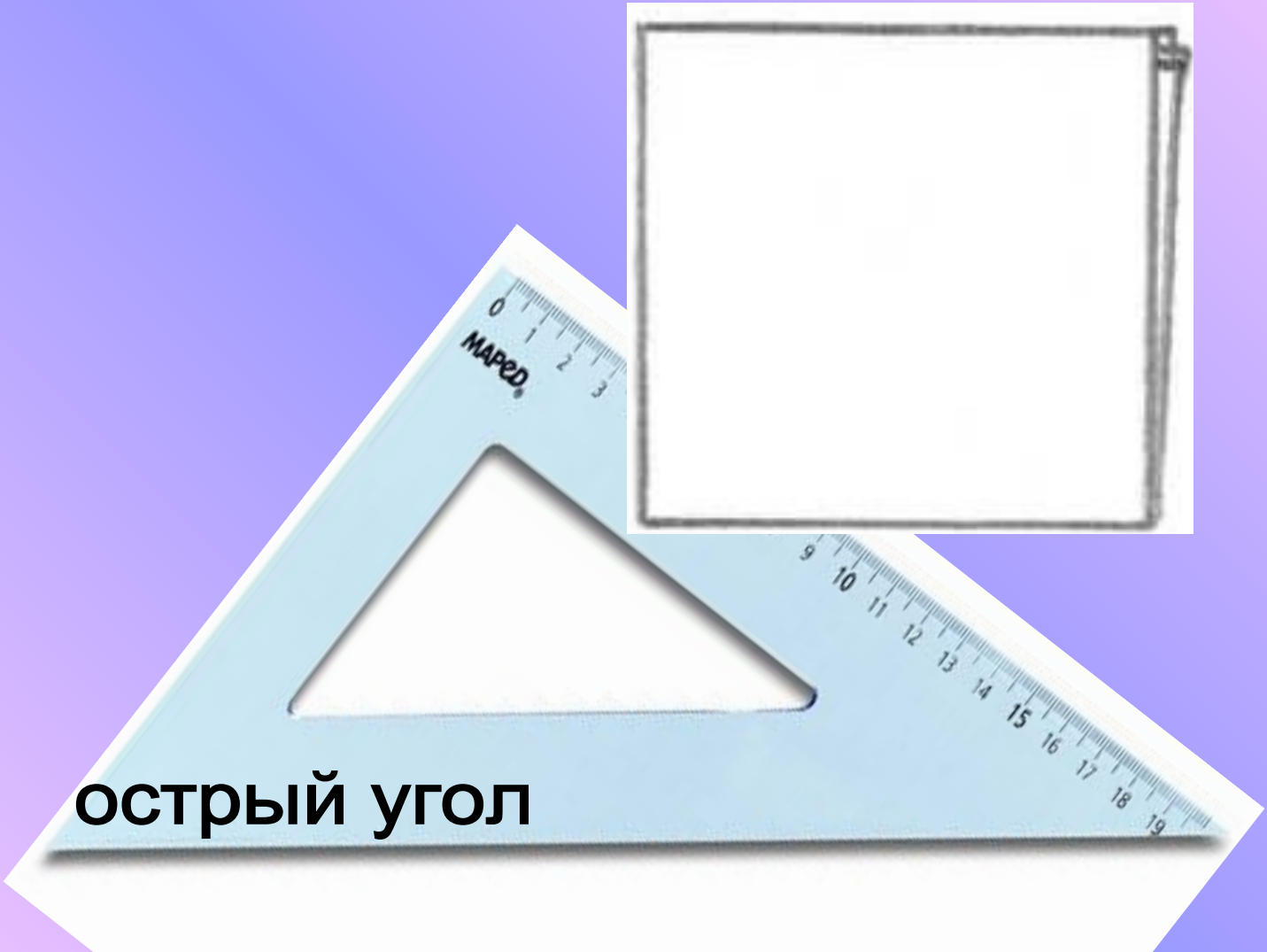

Модель прямого угла

прямой угол

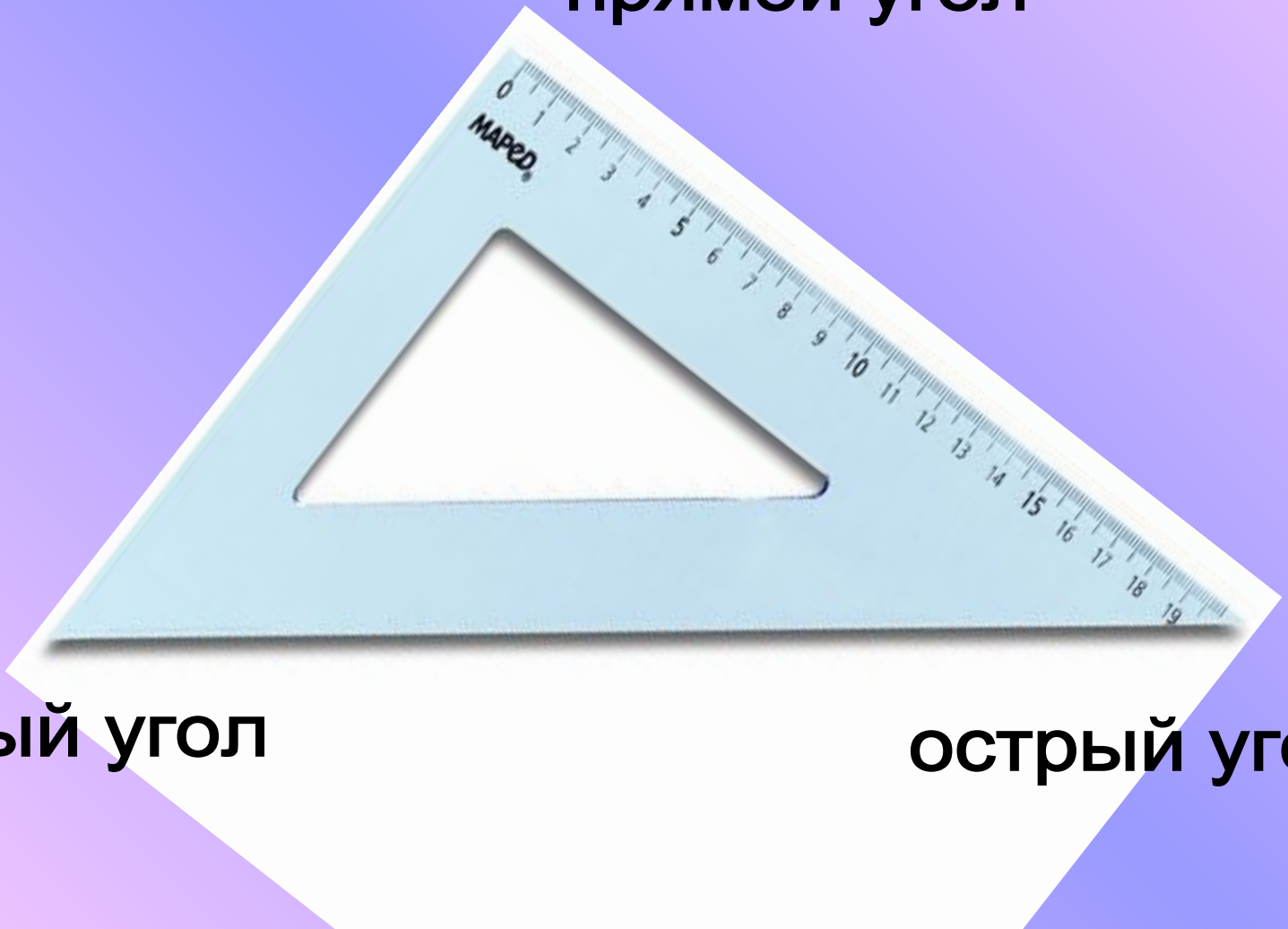

острый угол

острый угол

Физкульминутка

Солнце глянуло в окно,
Время отдохнуть пришло.
Надо всем нам дружно встать.
Раз присесть, достать до пятки.
И плечами покачать.
А затем, как на зарядке,
Прямо и красиво встать.
Руки вытянуть пошире
И на месте поскакать.
На носок, потом на пятку.
Физкультминутка, как зарядка!

Найди прямые углы

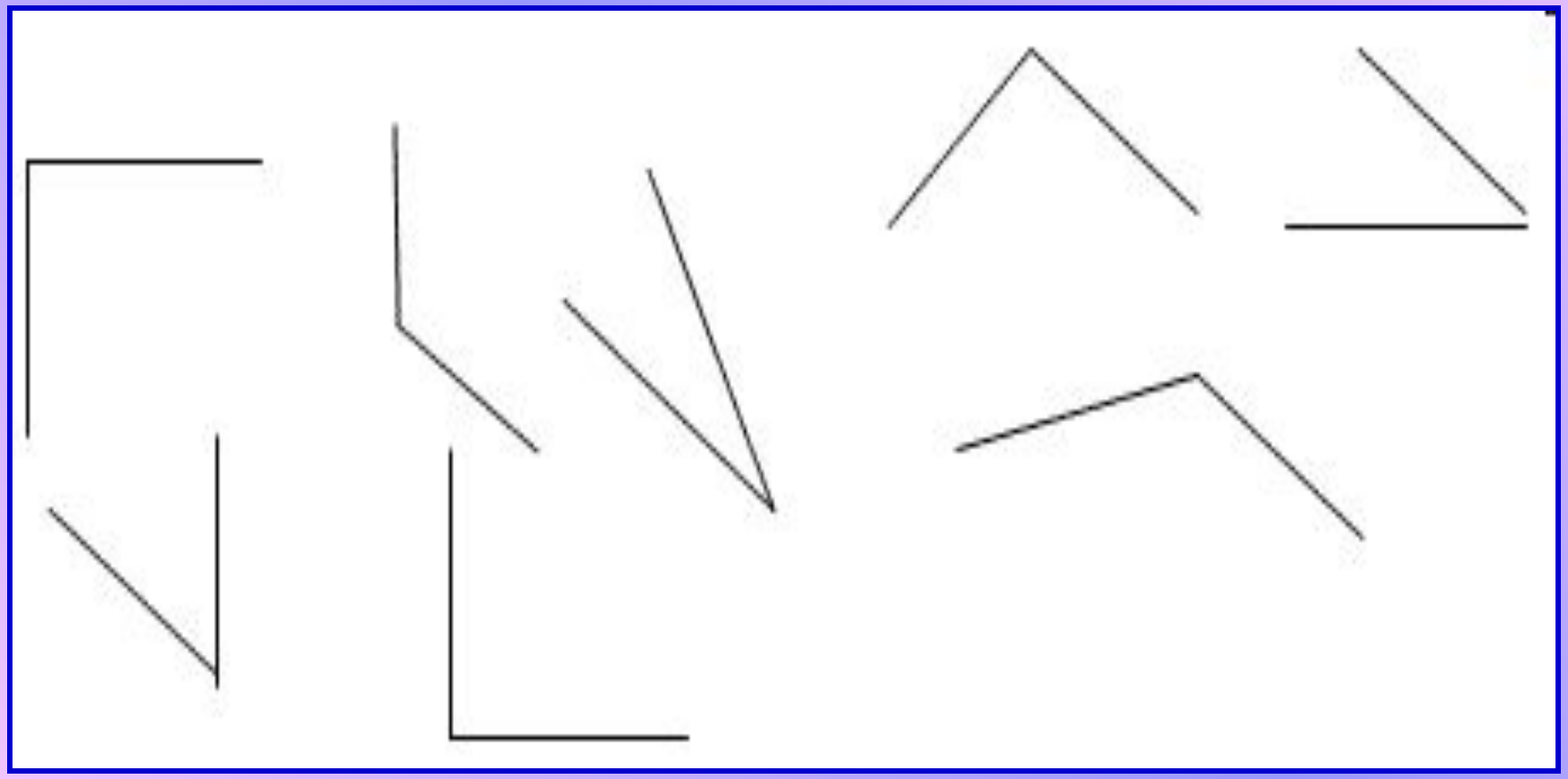

Найди прямые углы

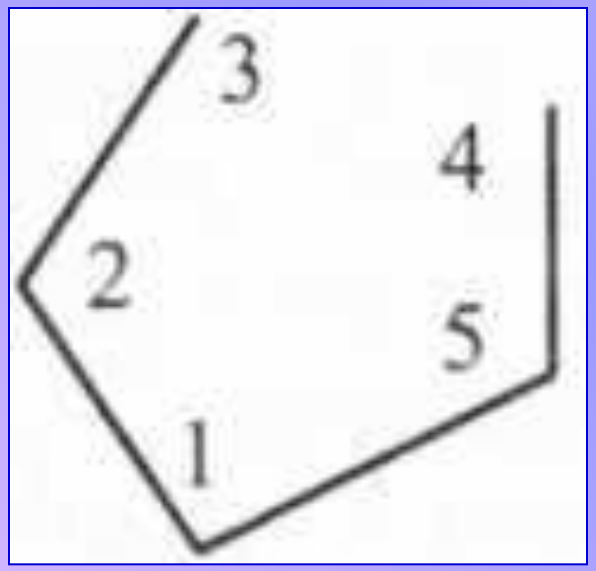

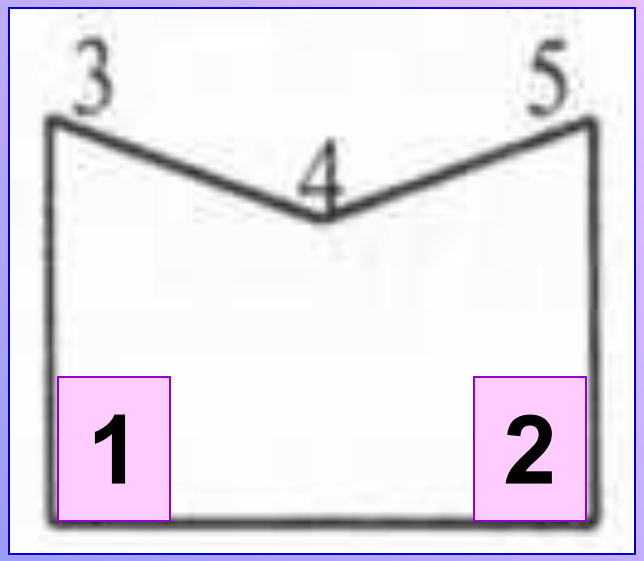

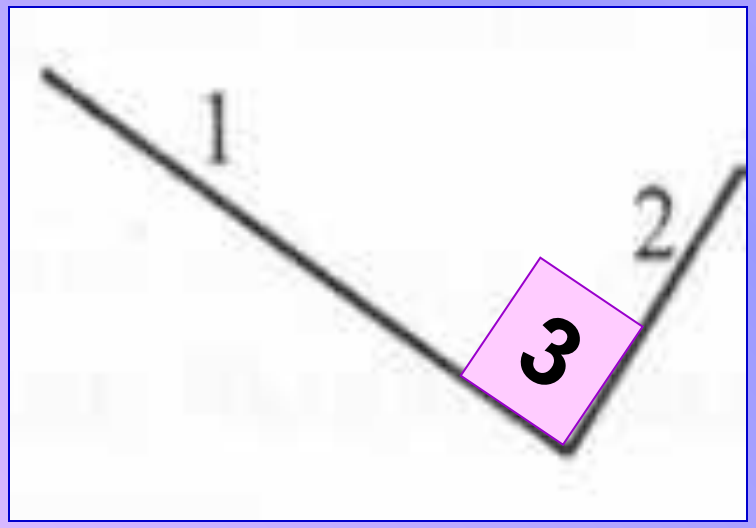

Повторение

Составьте задачу по выражению:

8 + 7 12 - 8

Учебник: с.8 № 4

Учебник: с.8 № 2

Задание на смекалку

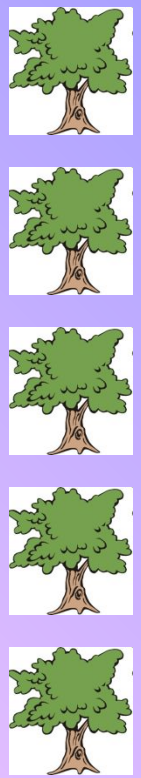

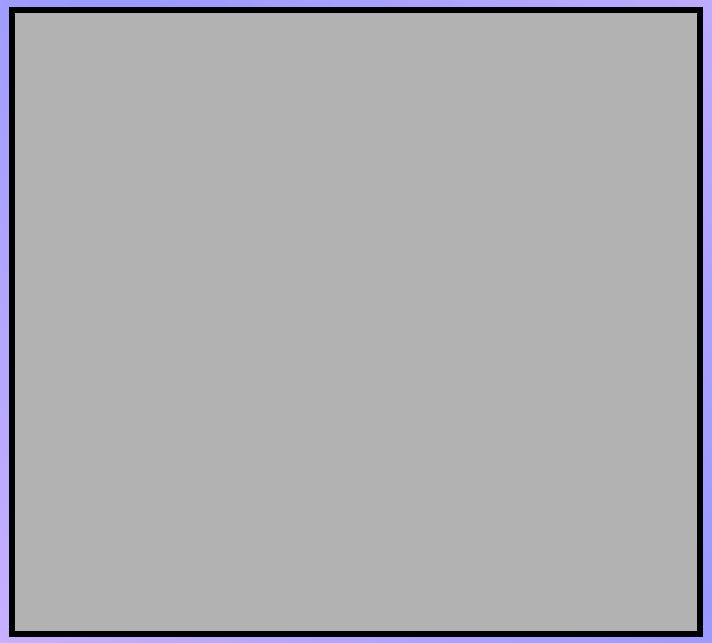

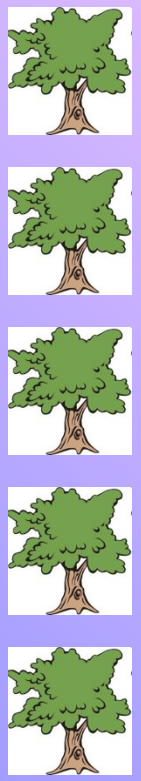

Задание на смекалку

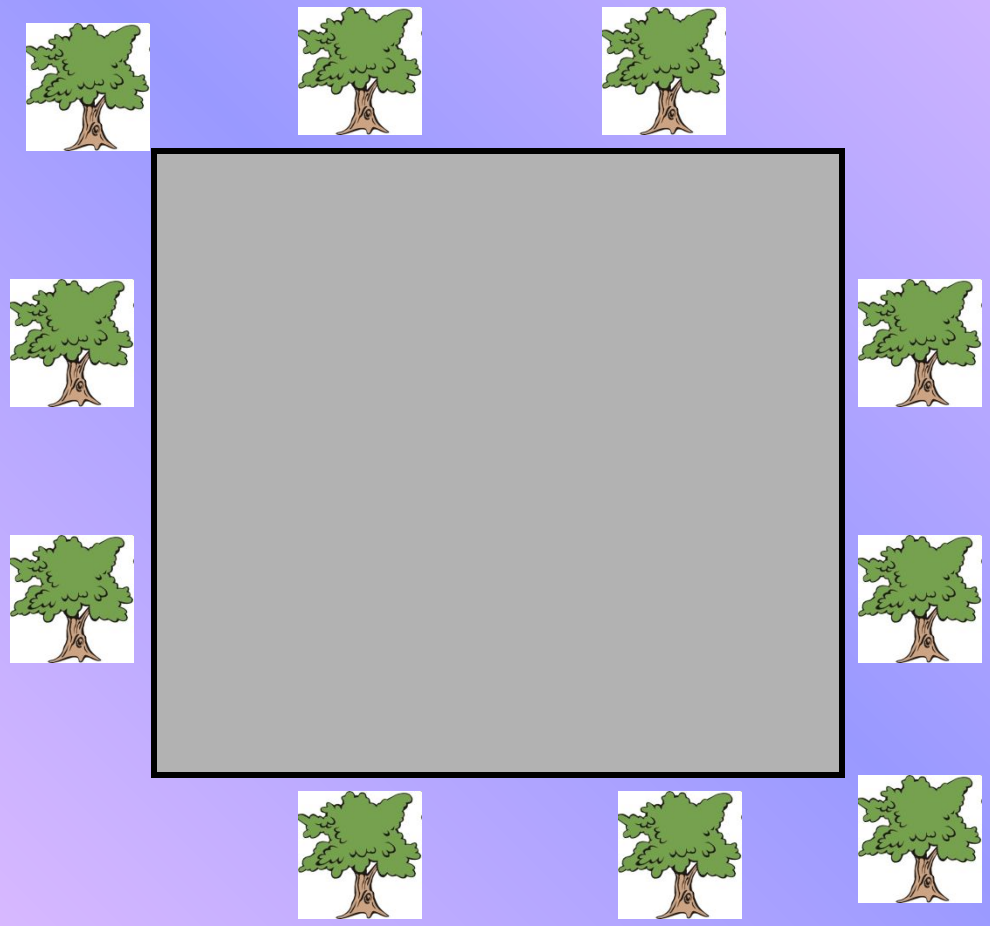