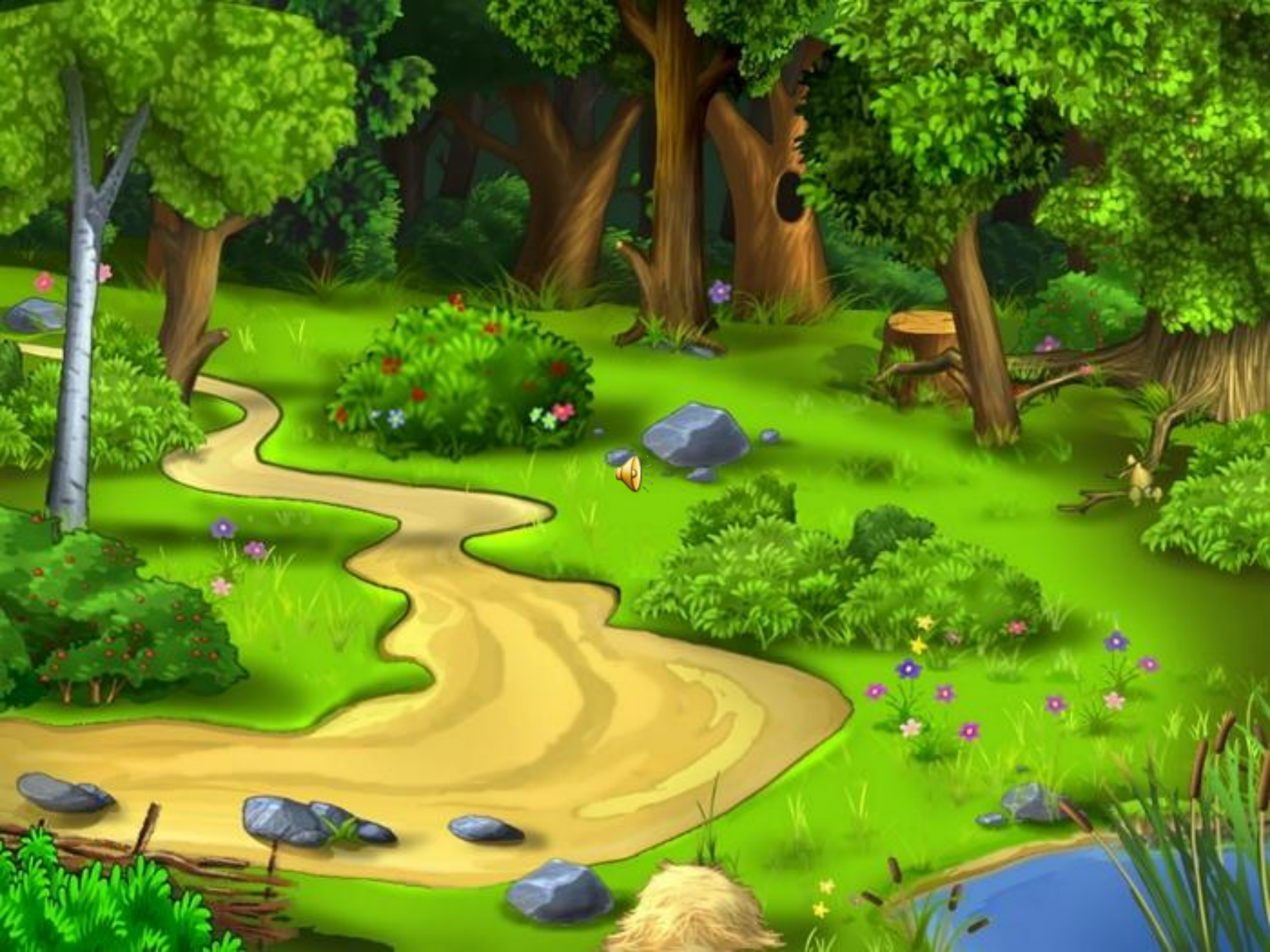

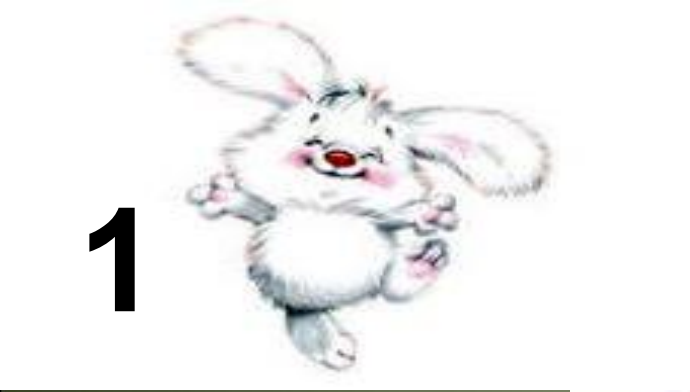
1

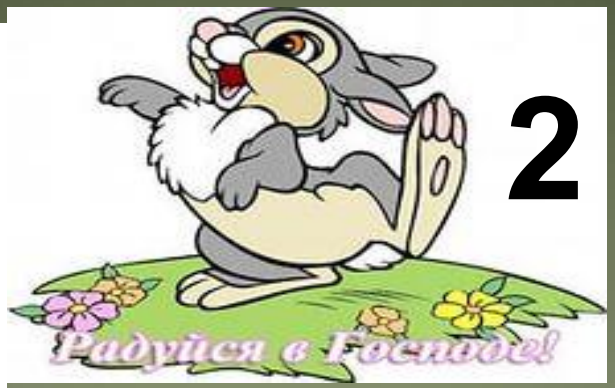
2
Радуйся в Господе!

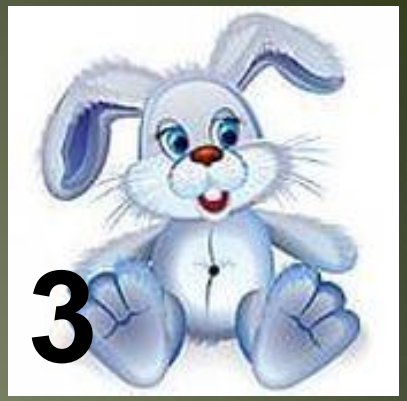
3

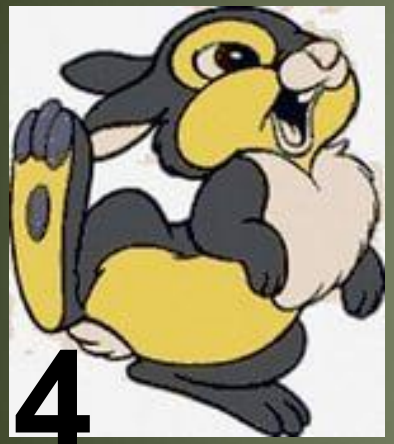
4

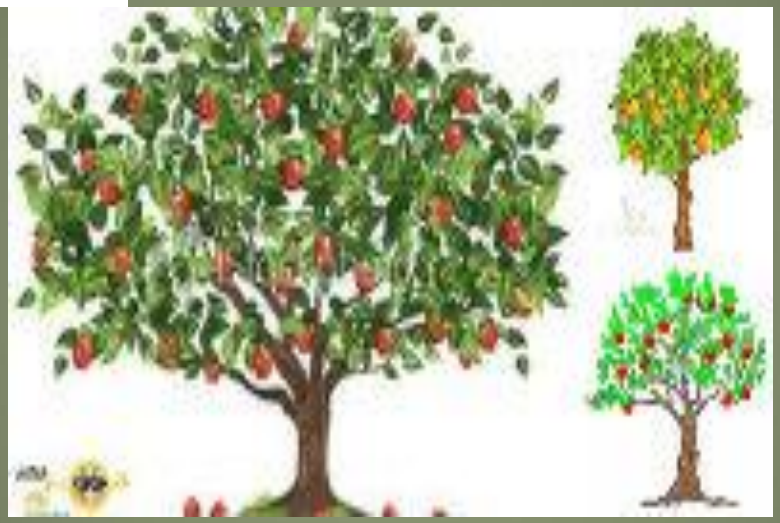

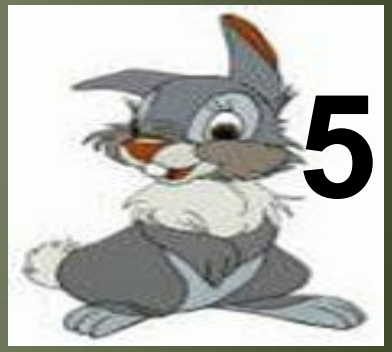
5

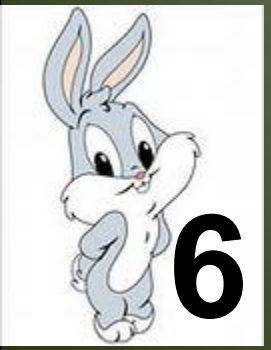
6

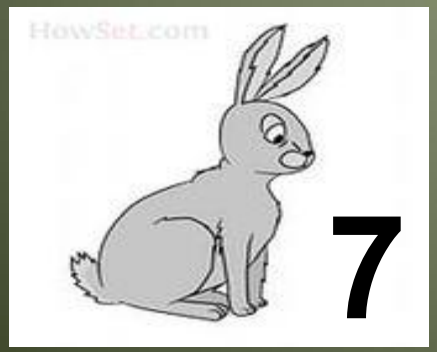
HowSet.com
7

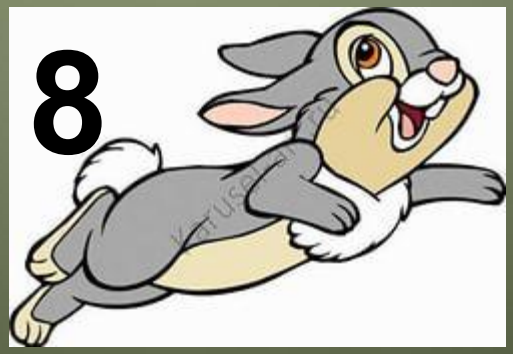
8

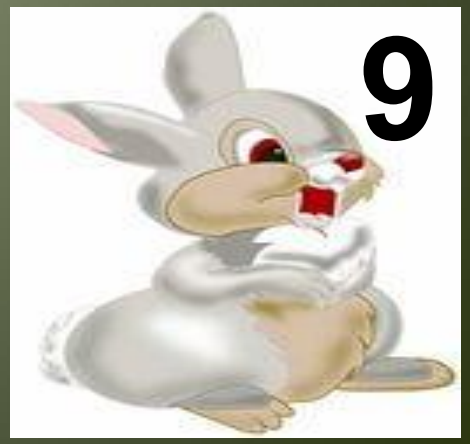
9

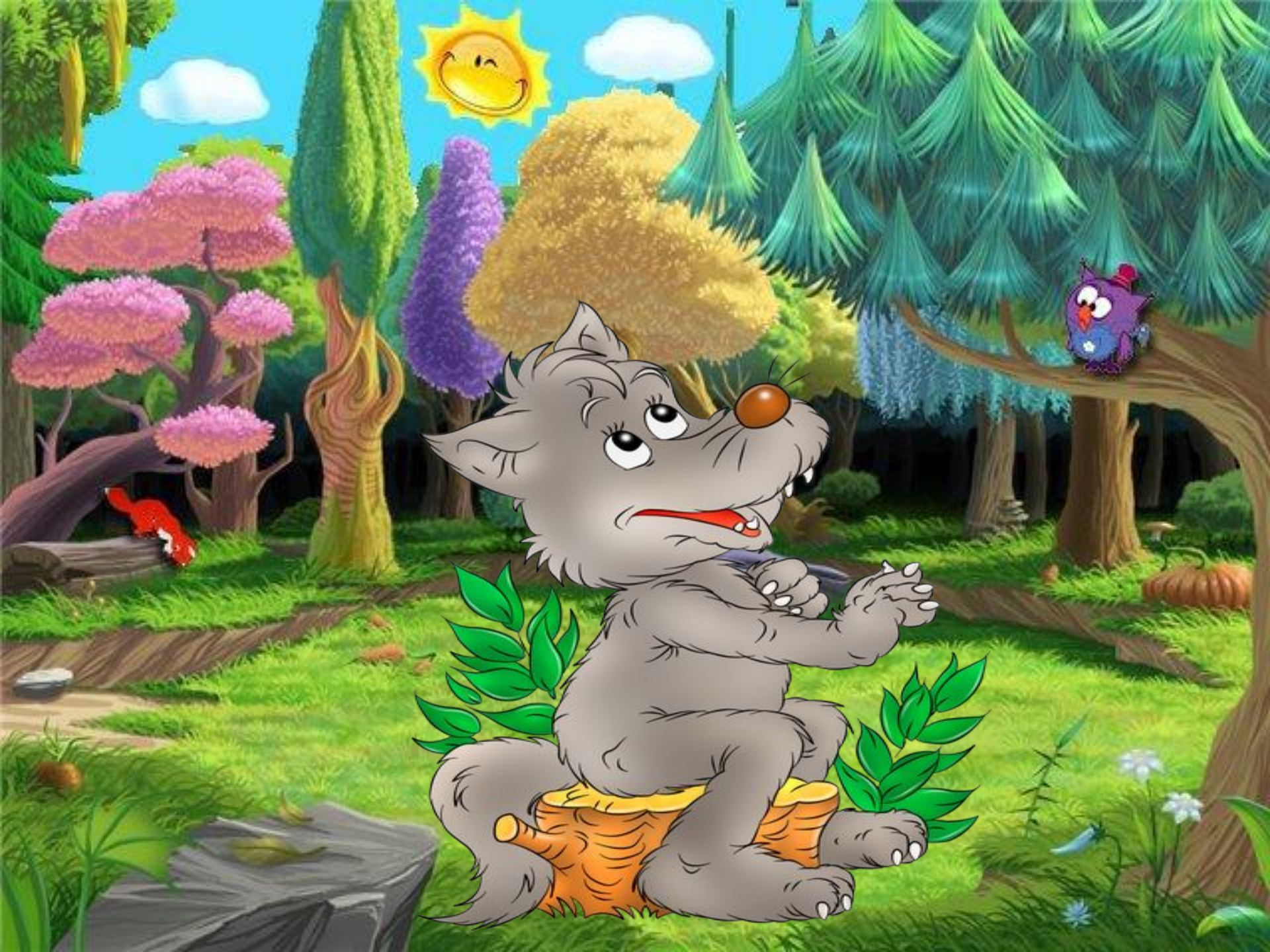

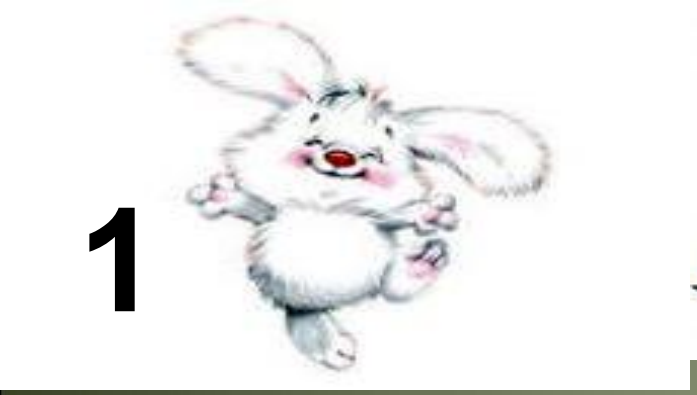
1

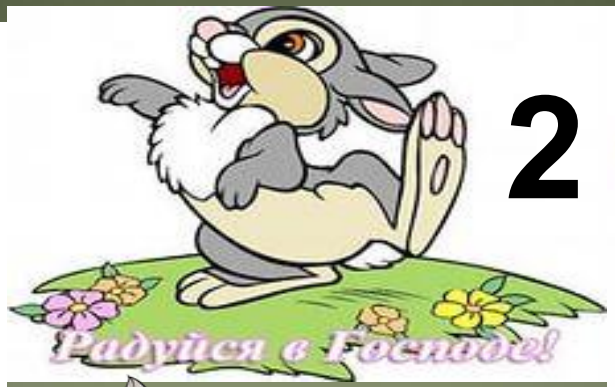
2
Радуйся в Господе!

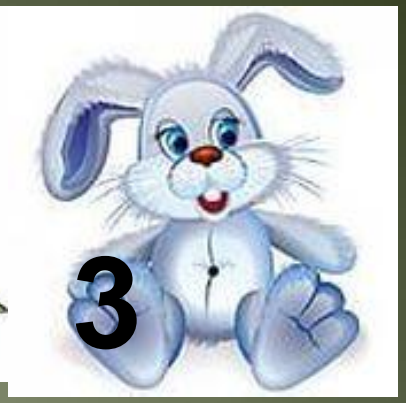
3

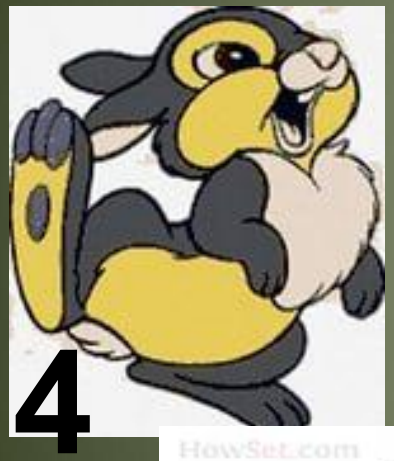
4

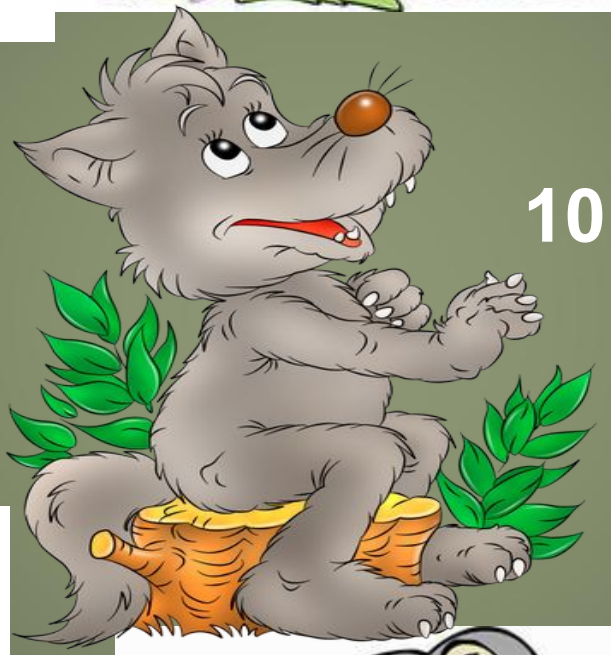
10

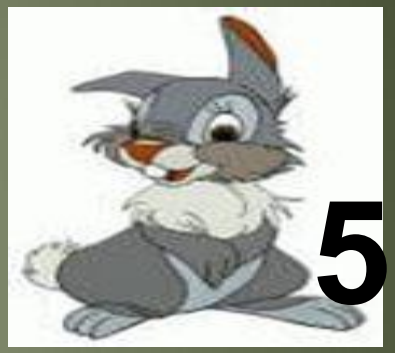
5

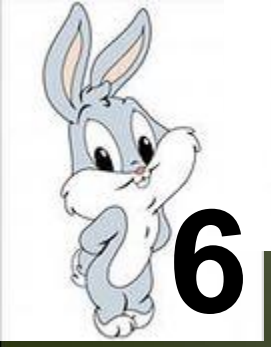
6

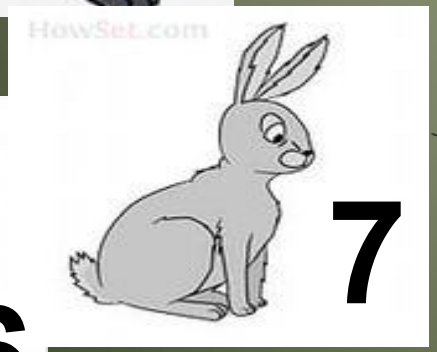
HowSet.com
7

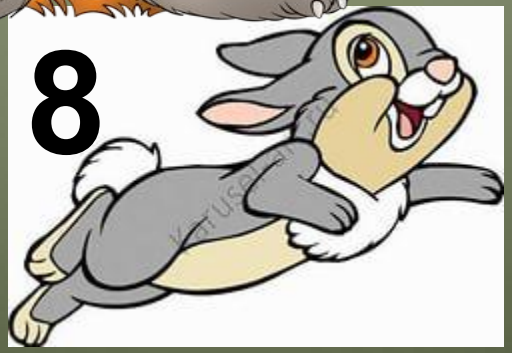
8

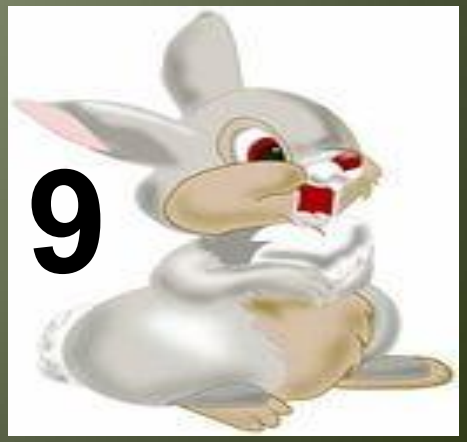
9

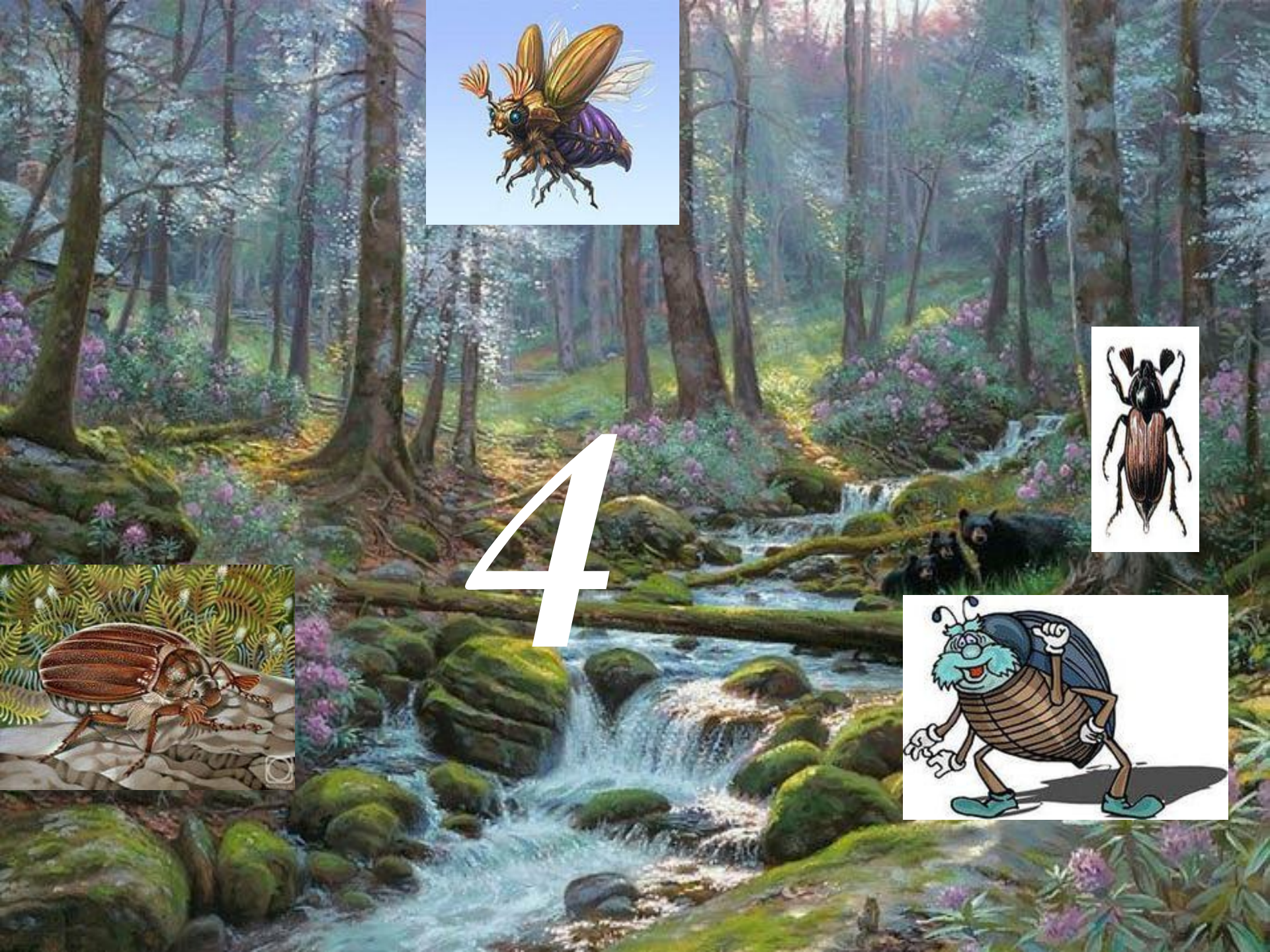
4

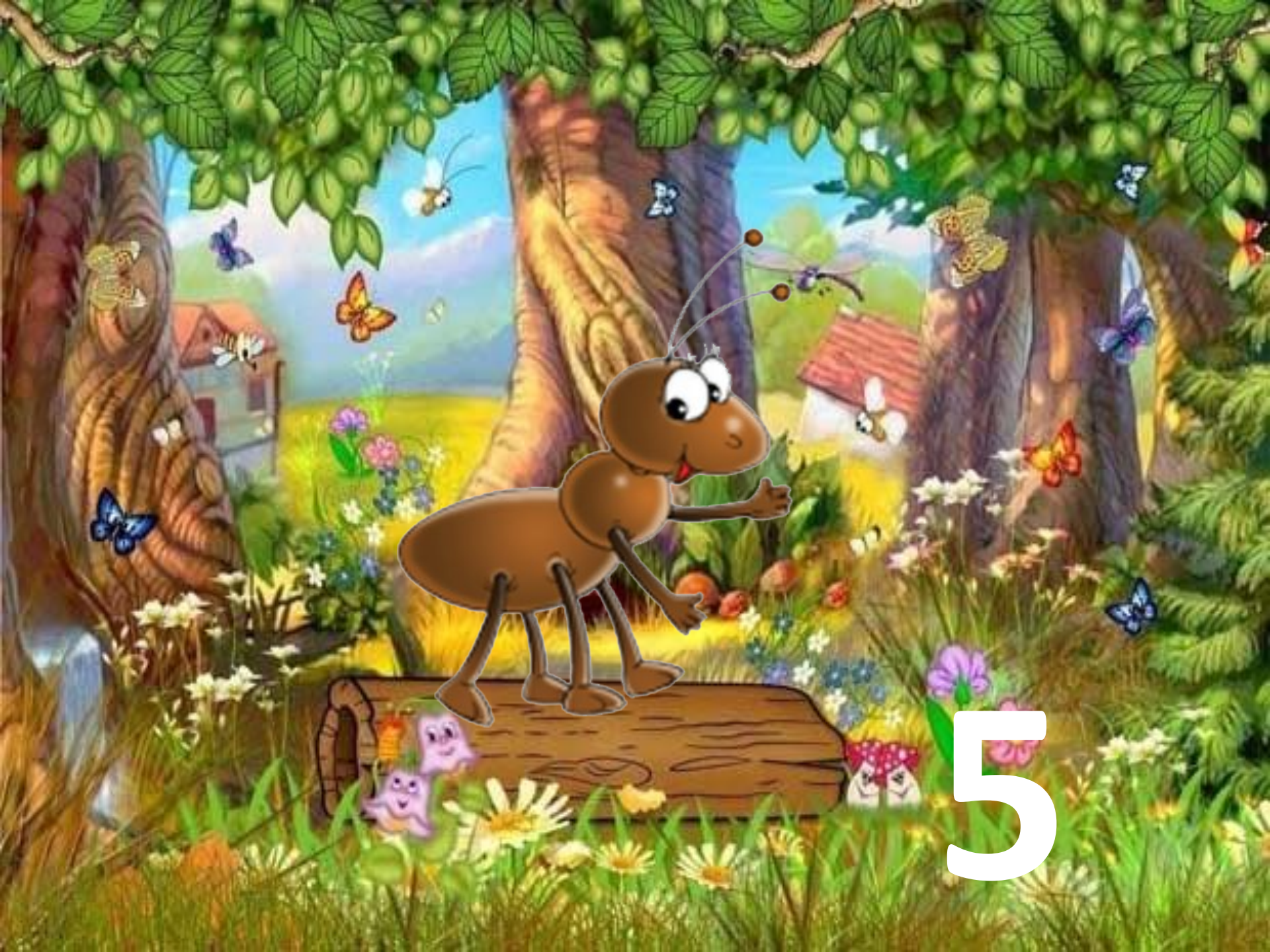
5

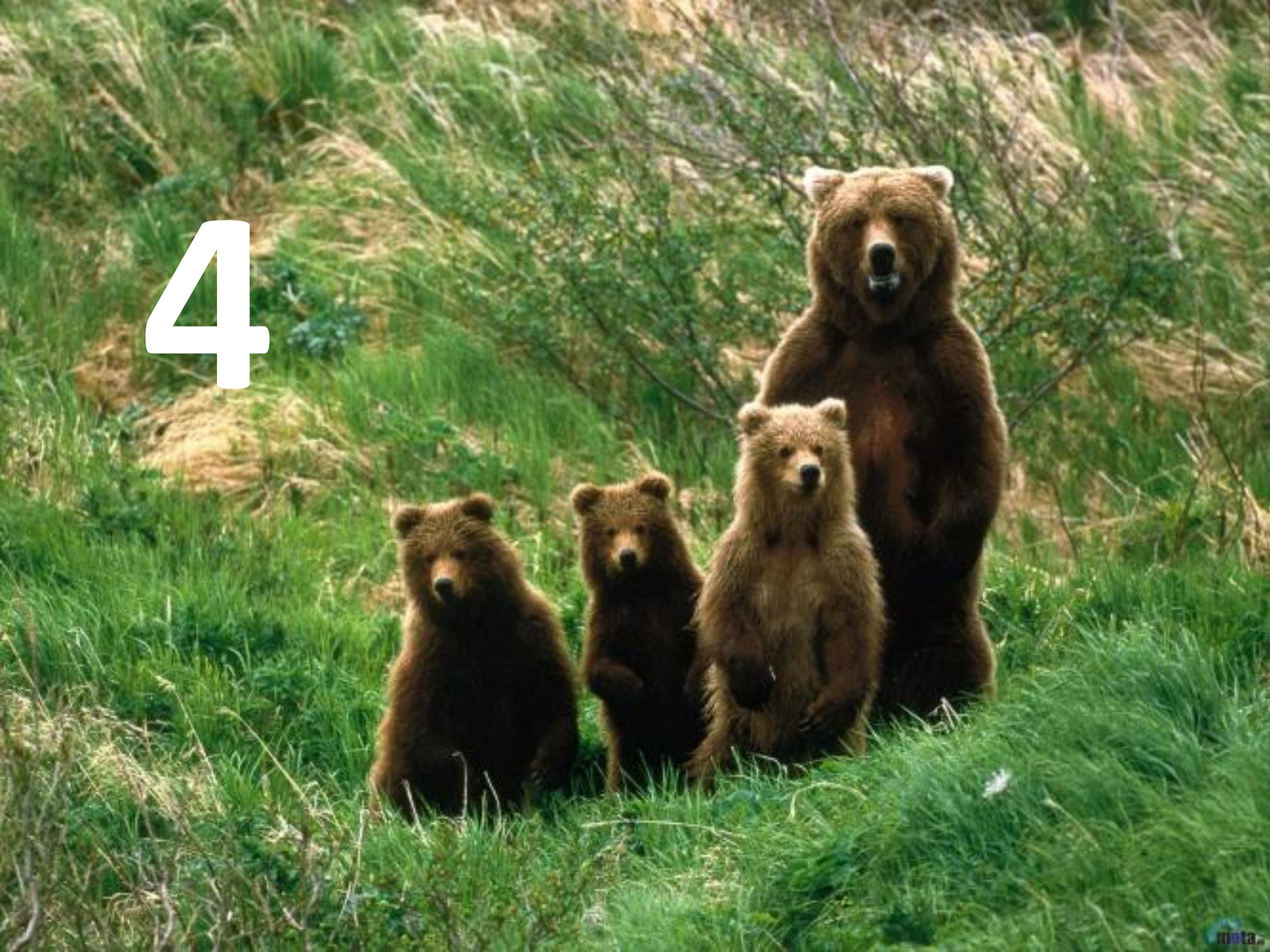
4

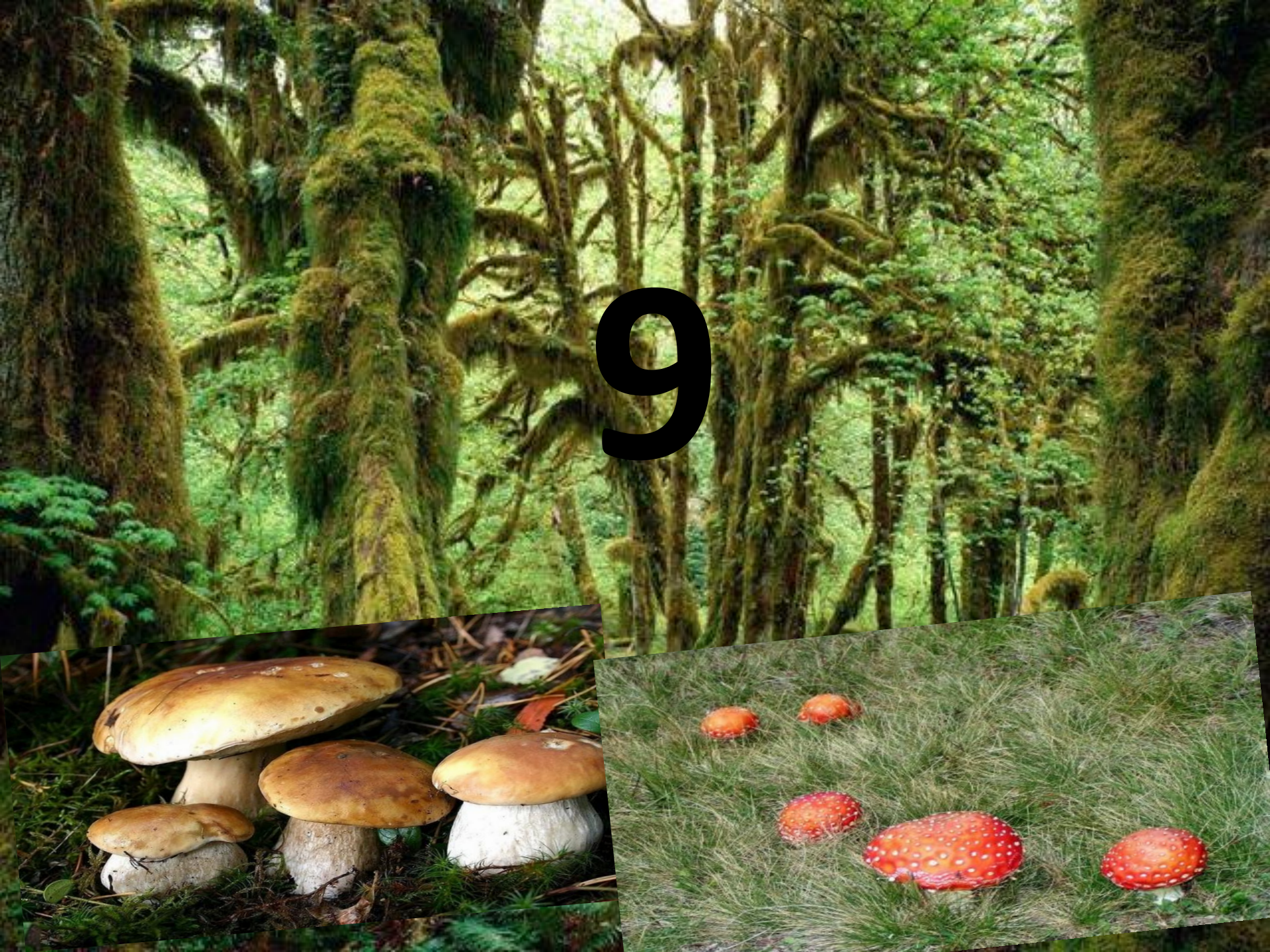
9

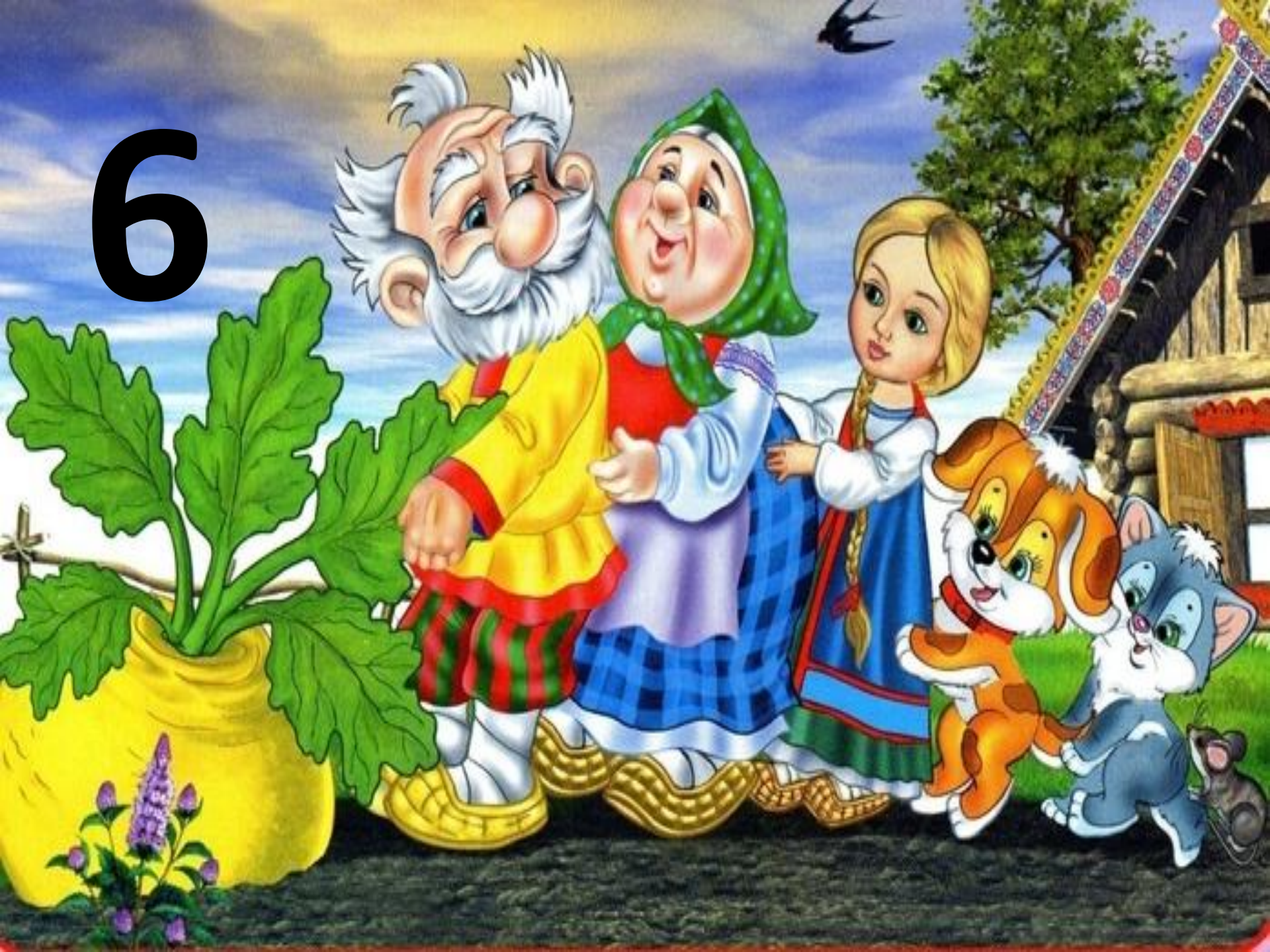
6

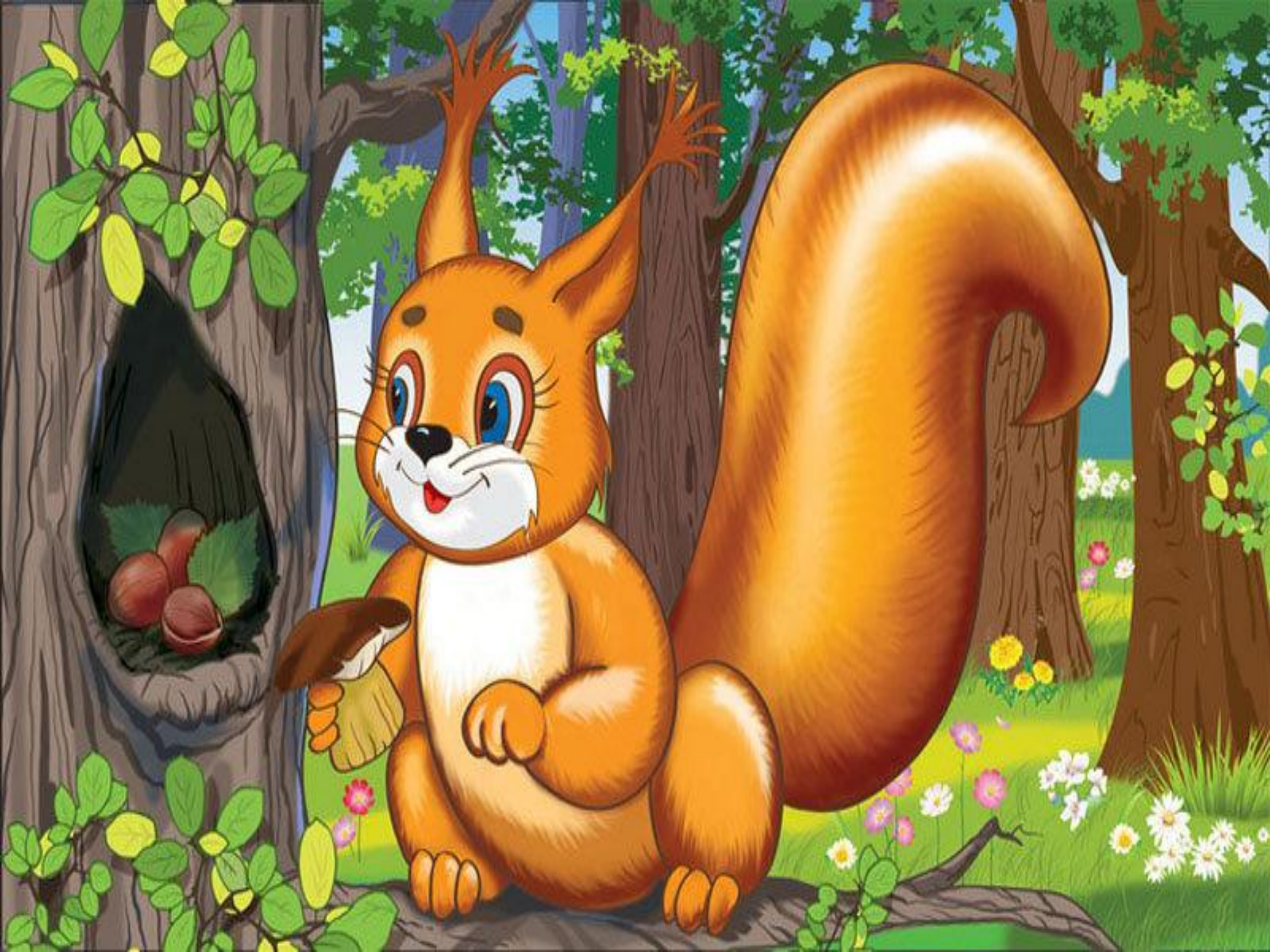

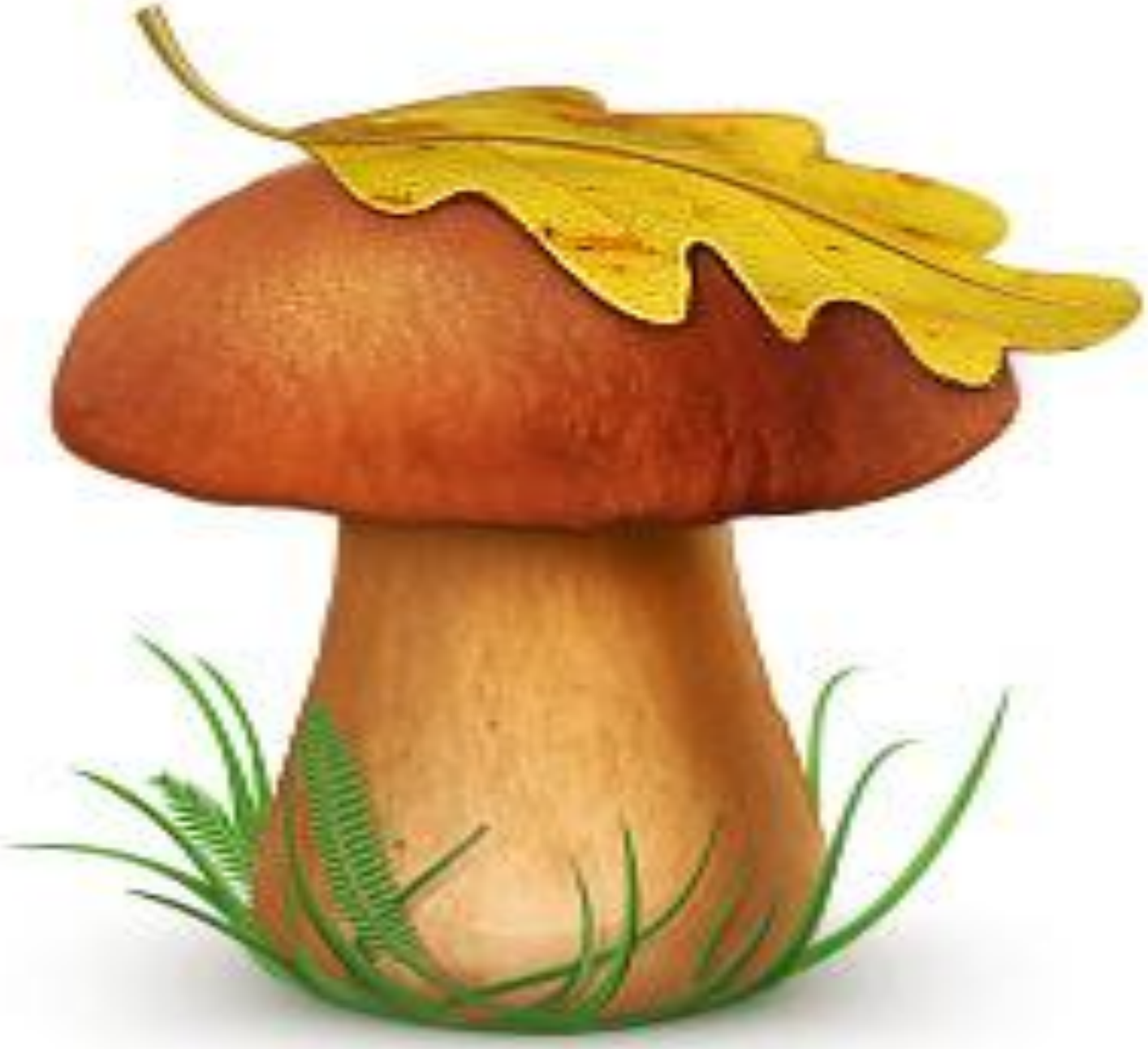

Сколько колечек на каждой пирамидке? Напиши.

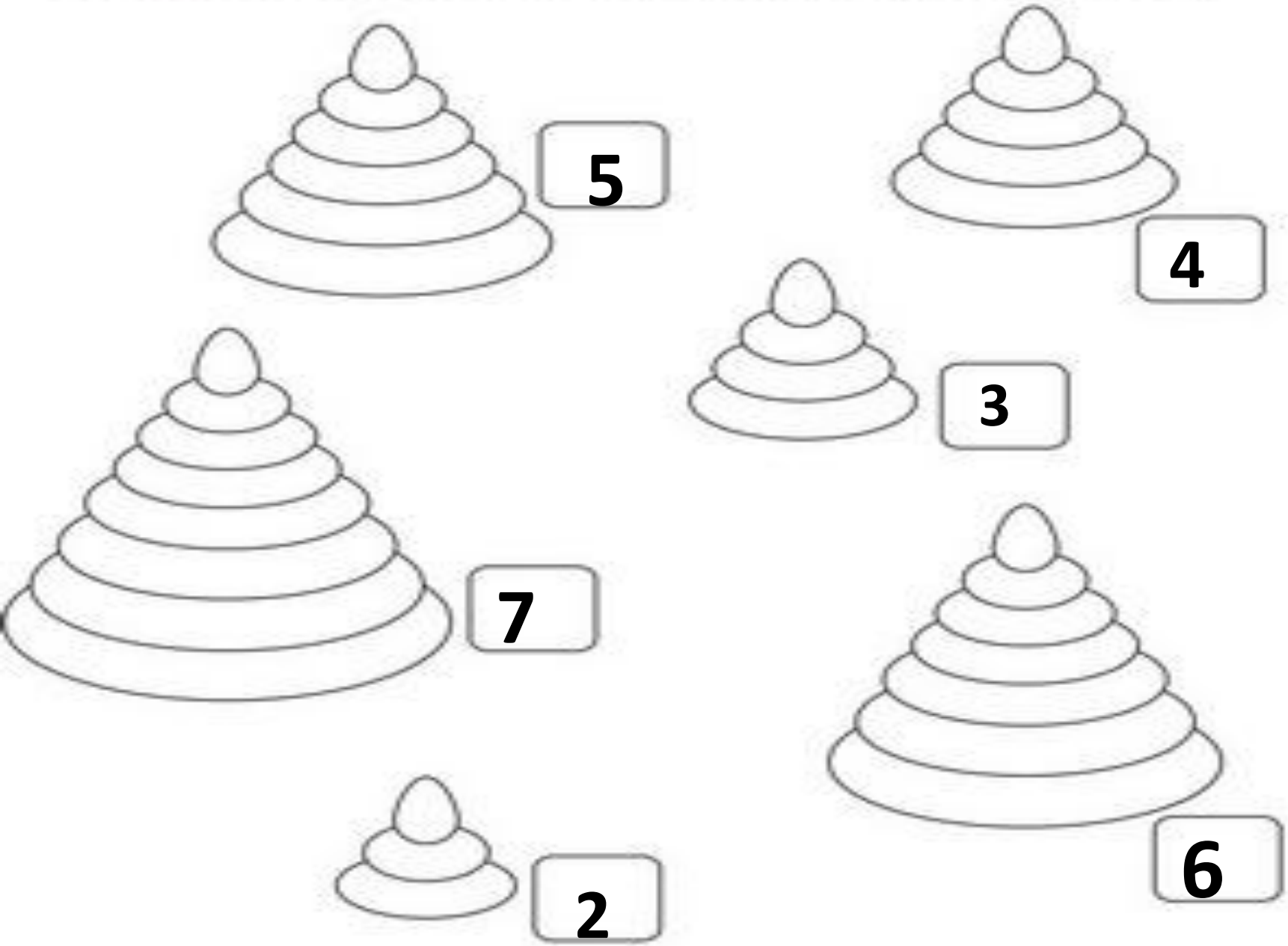

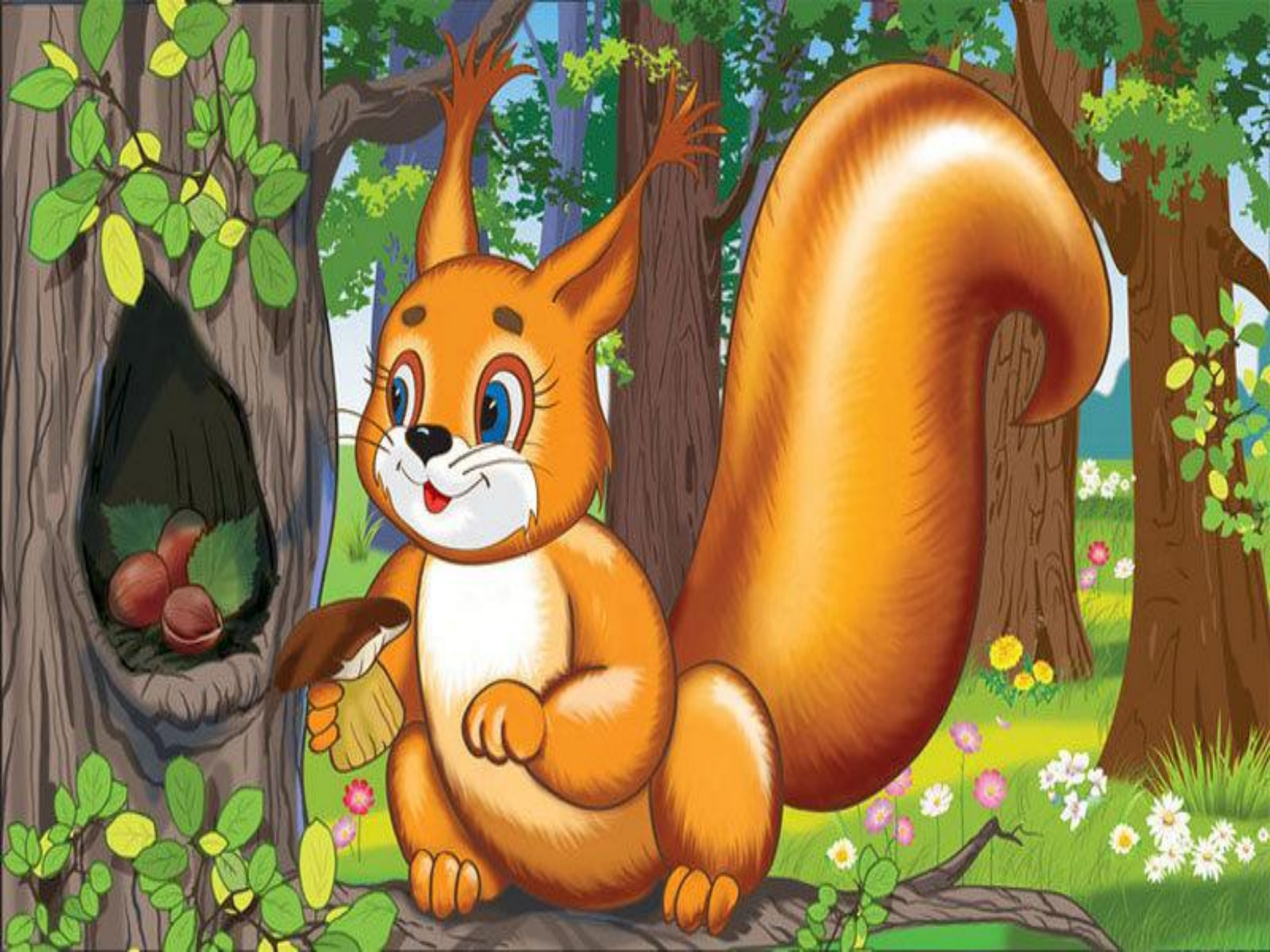

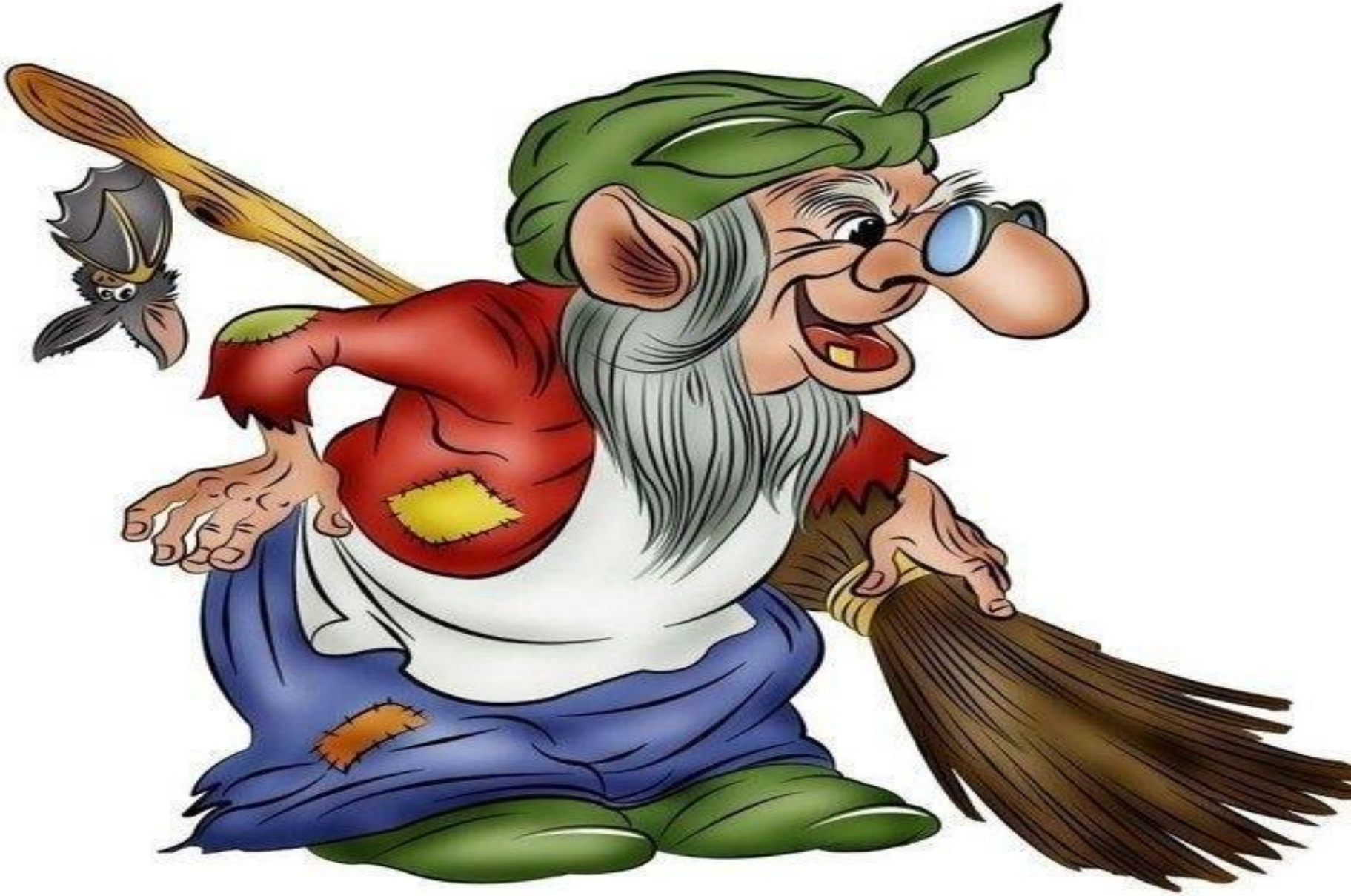

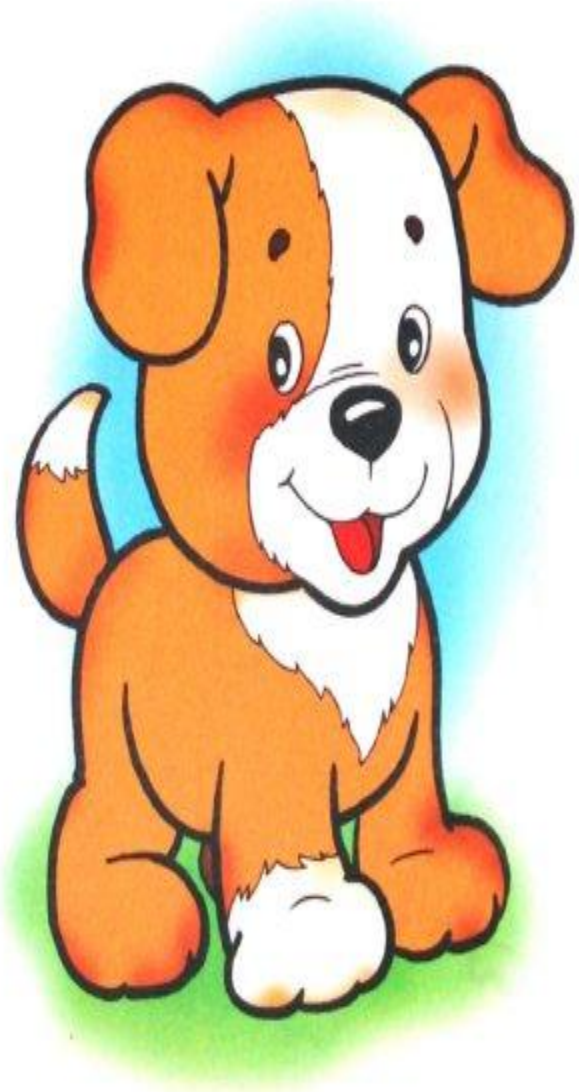

Это весёлый щенок.

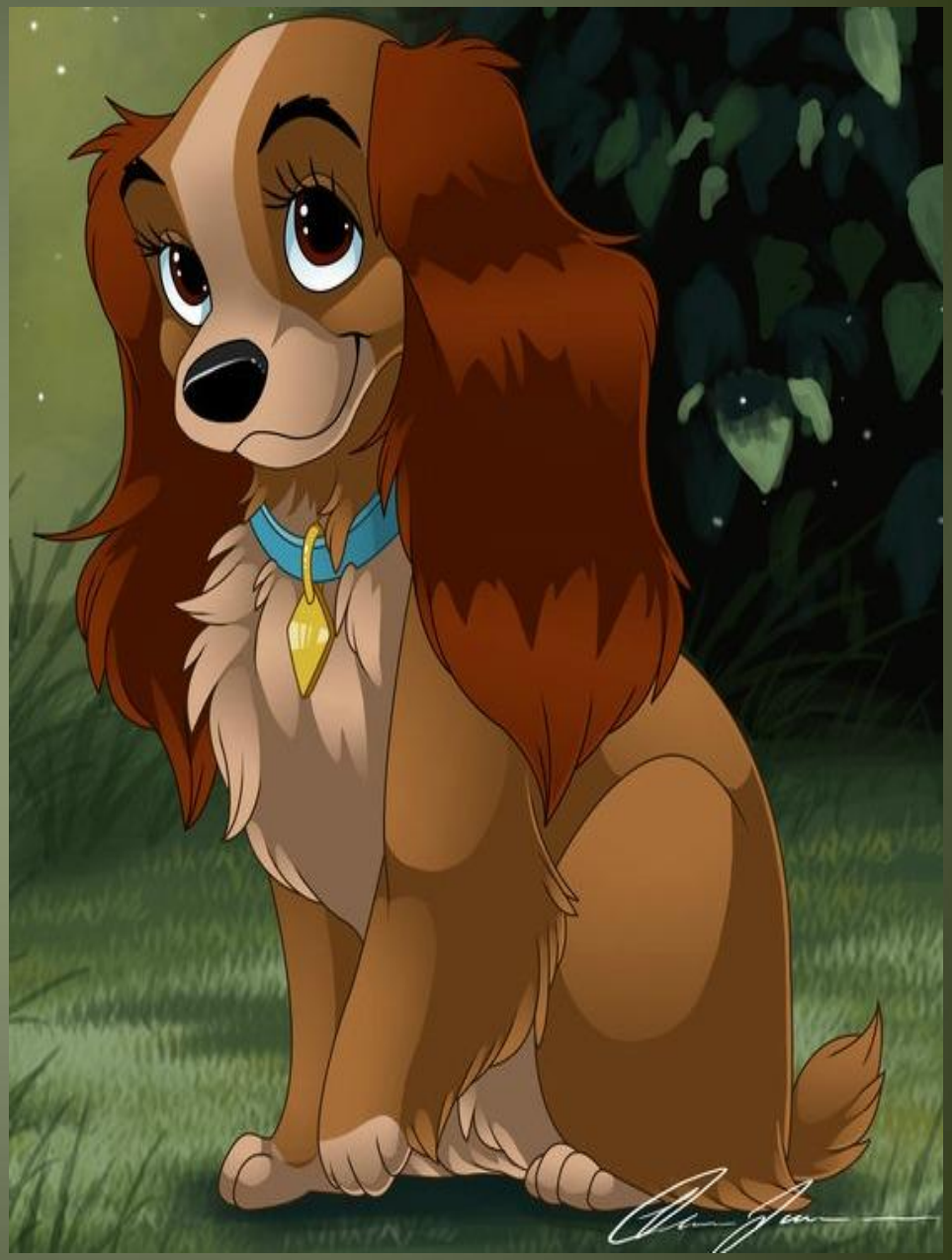

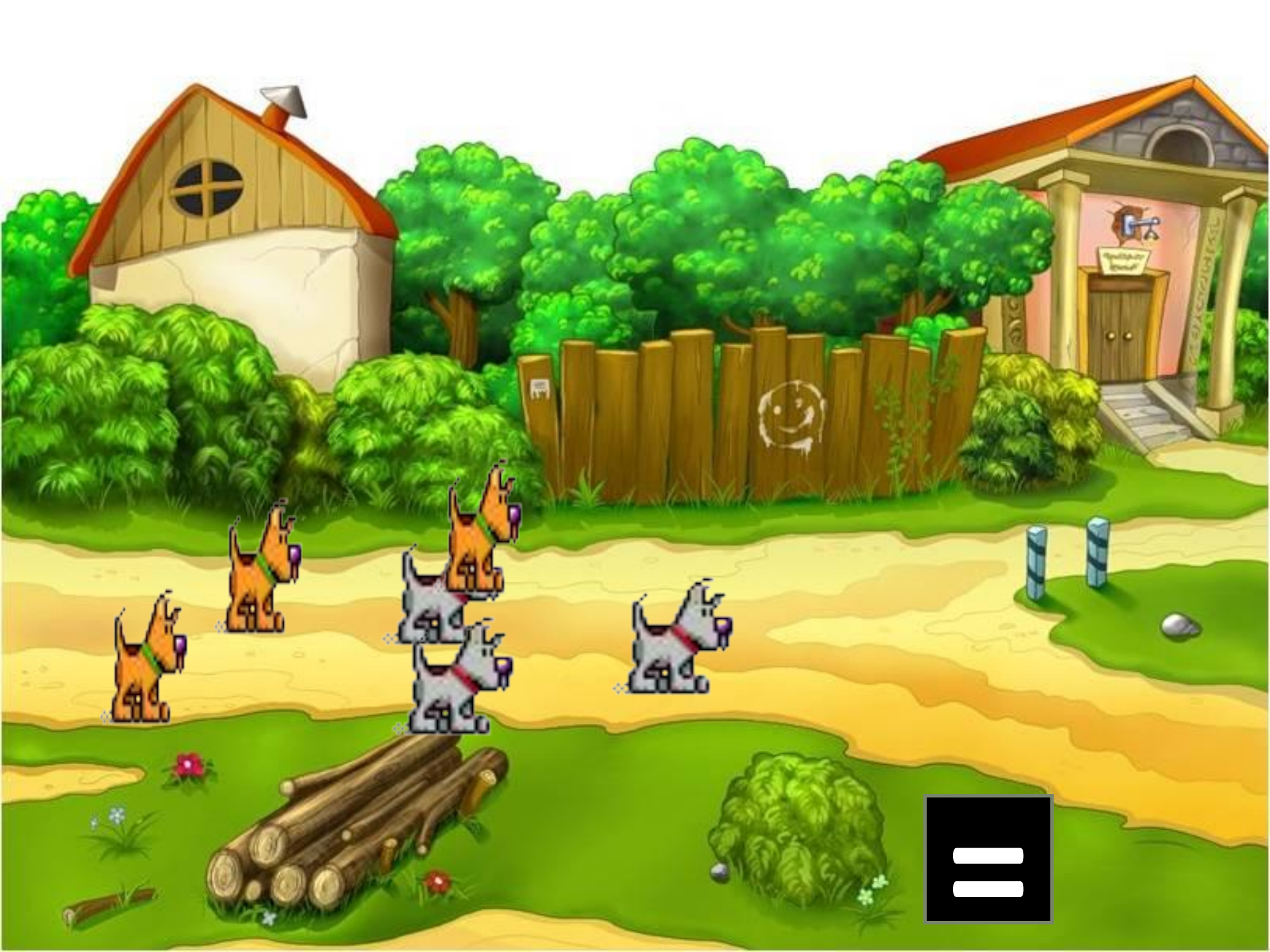

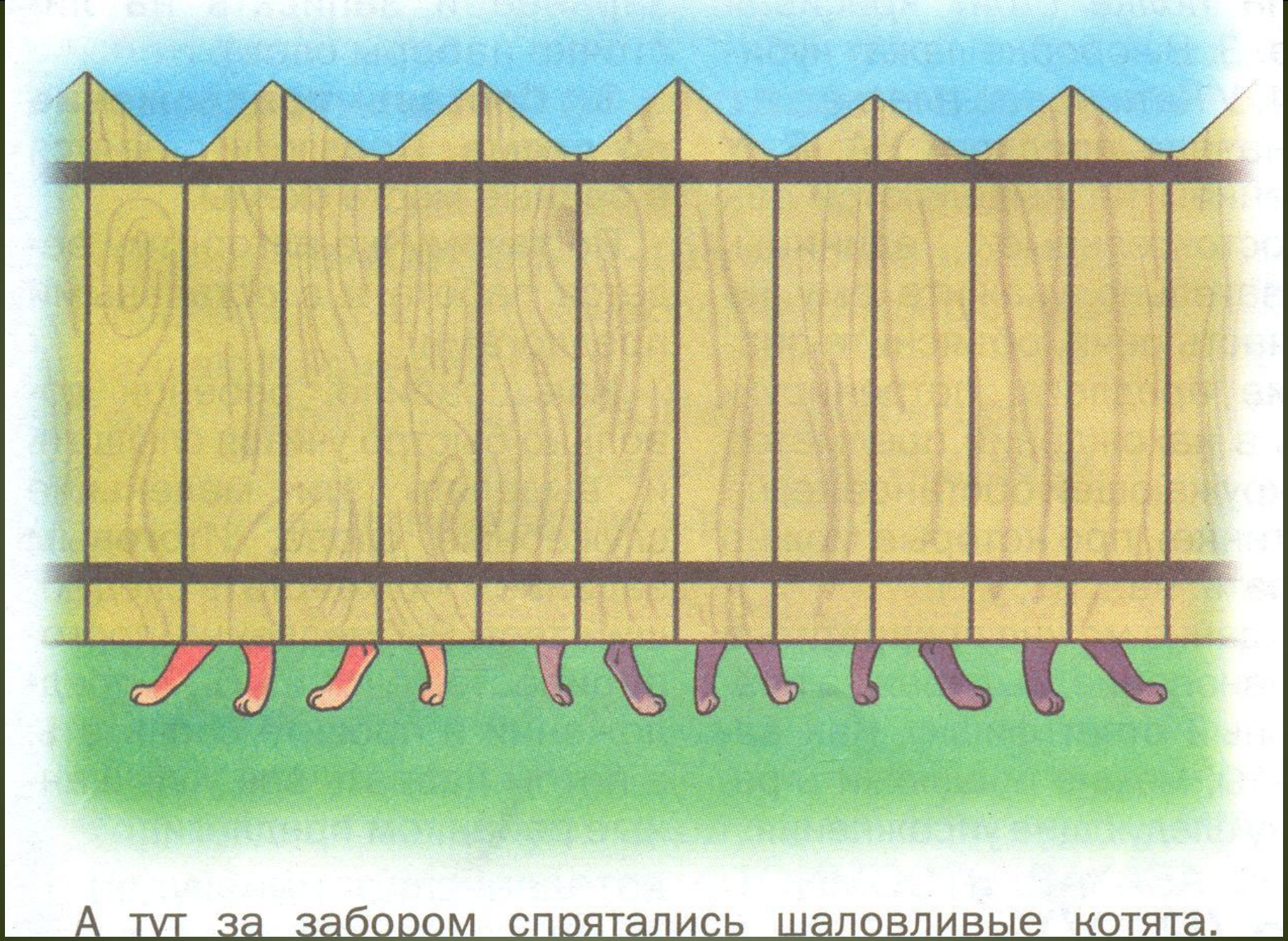

А тут за забором спрятались шаловливые котята.

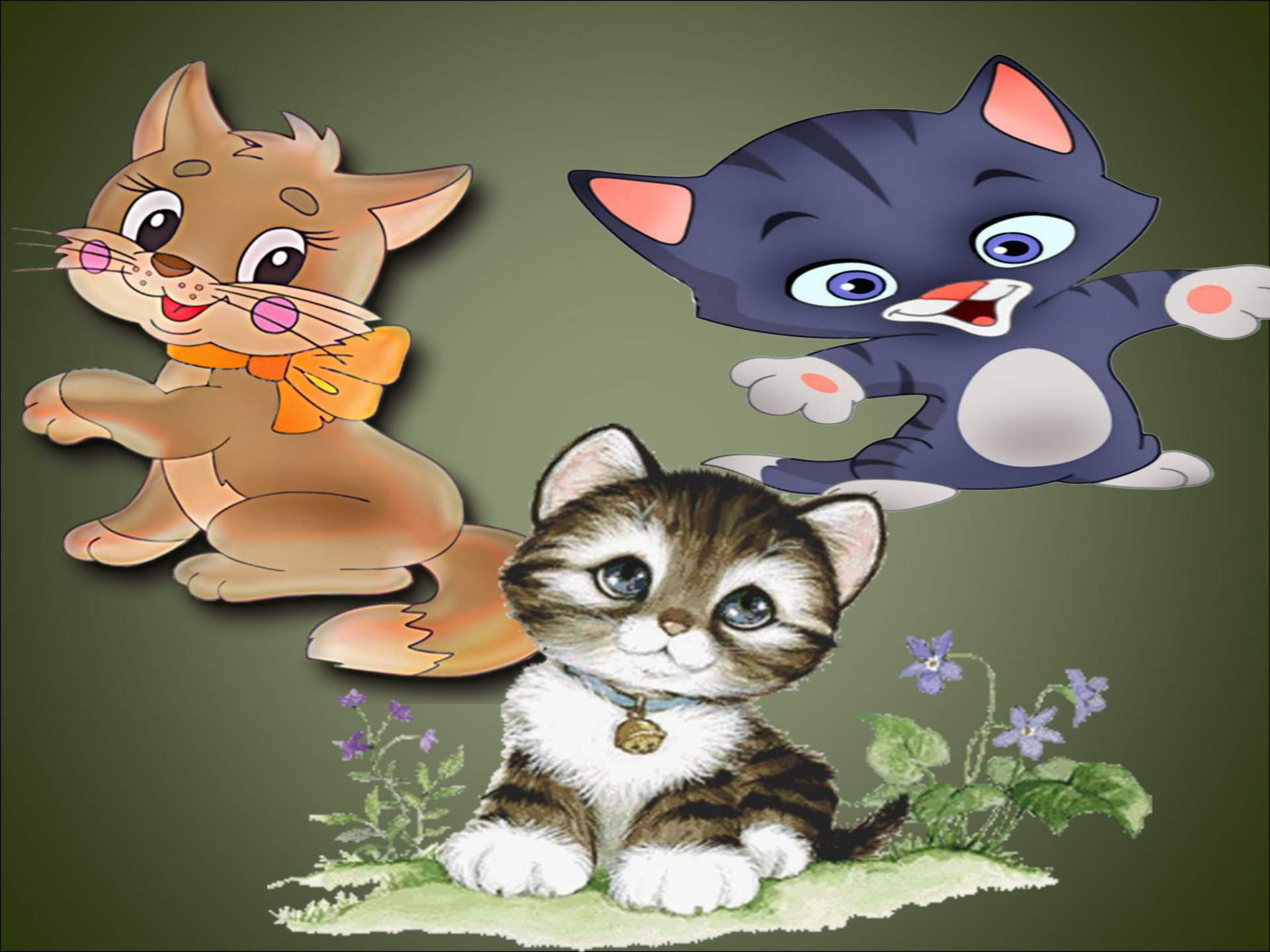

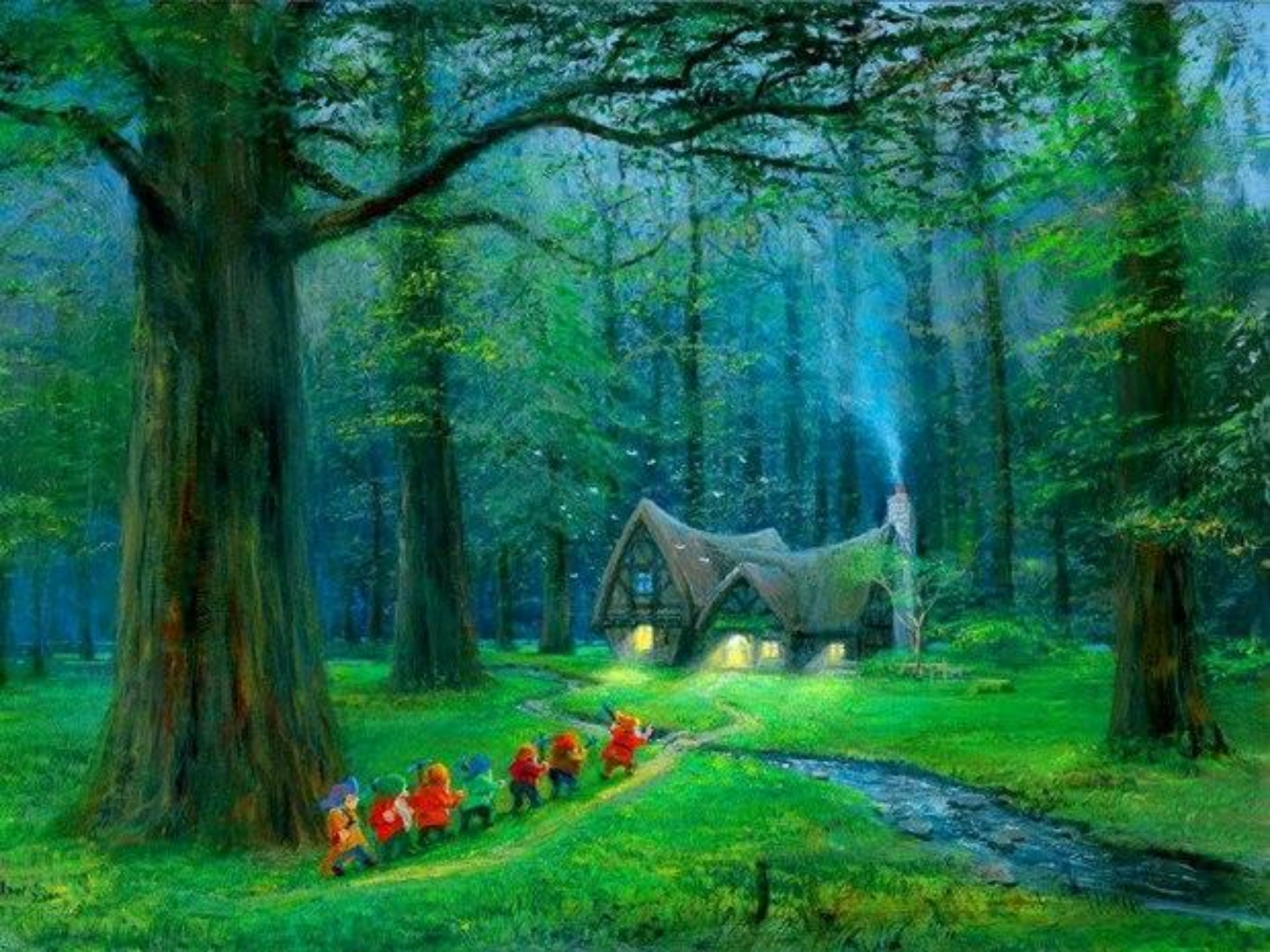

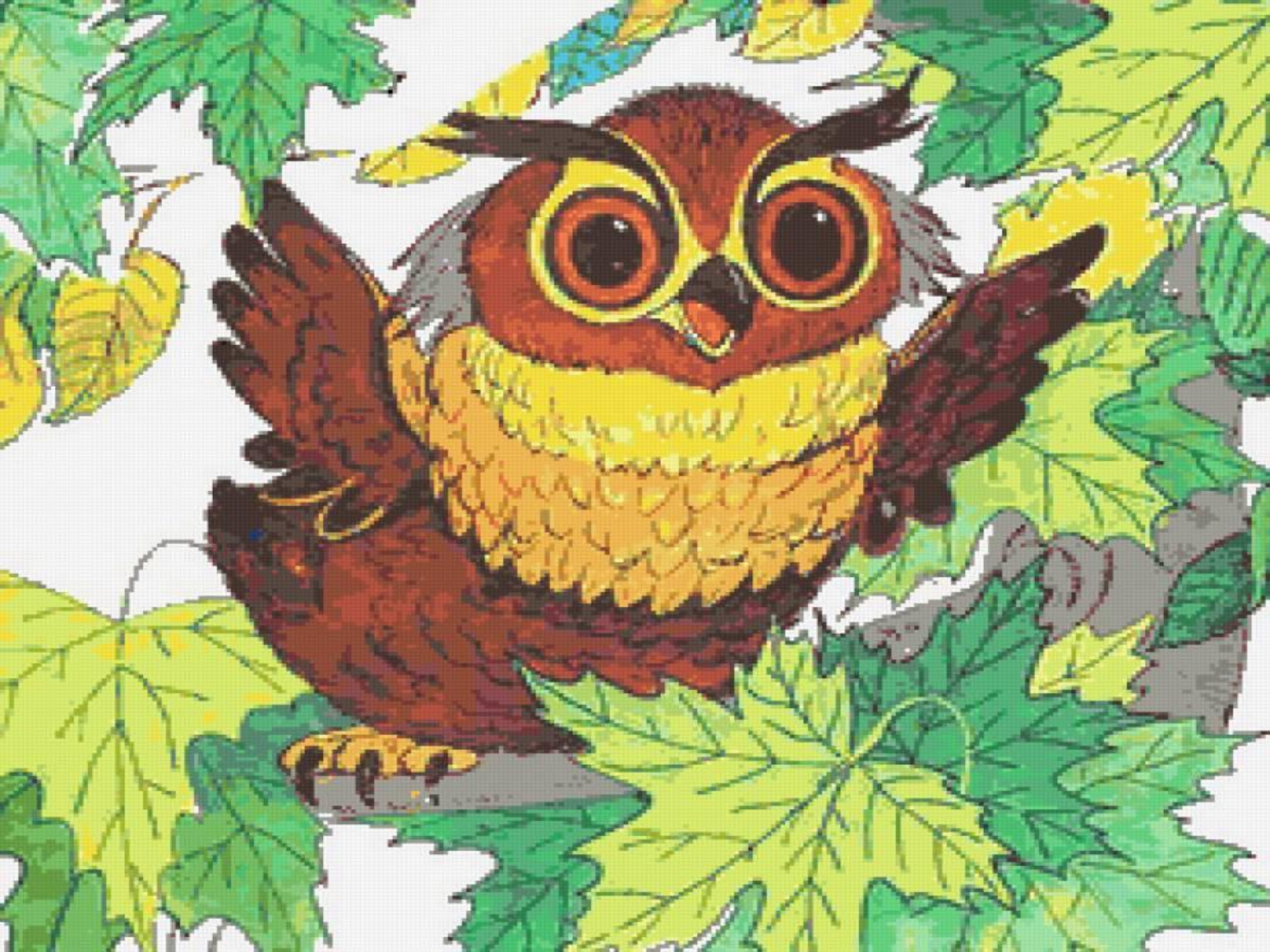

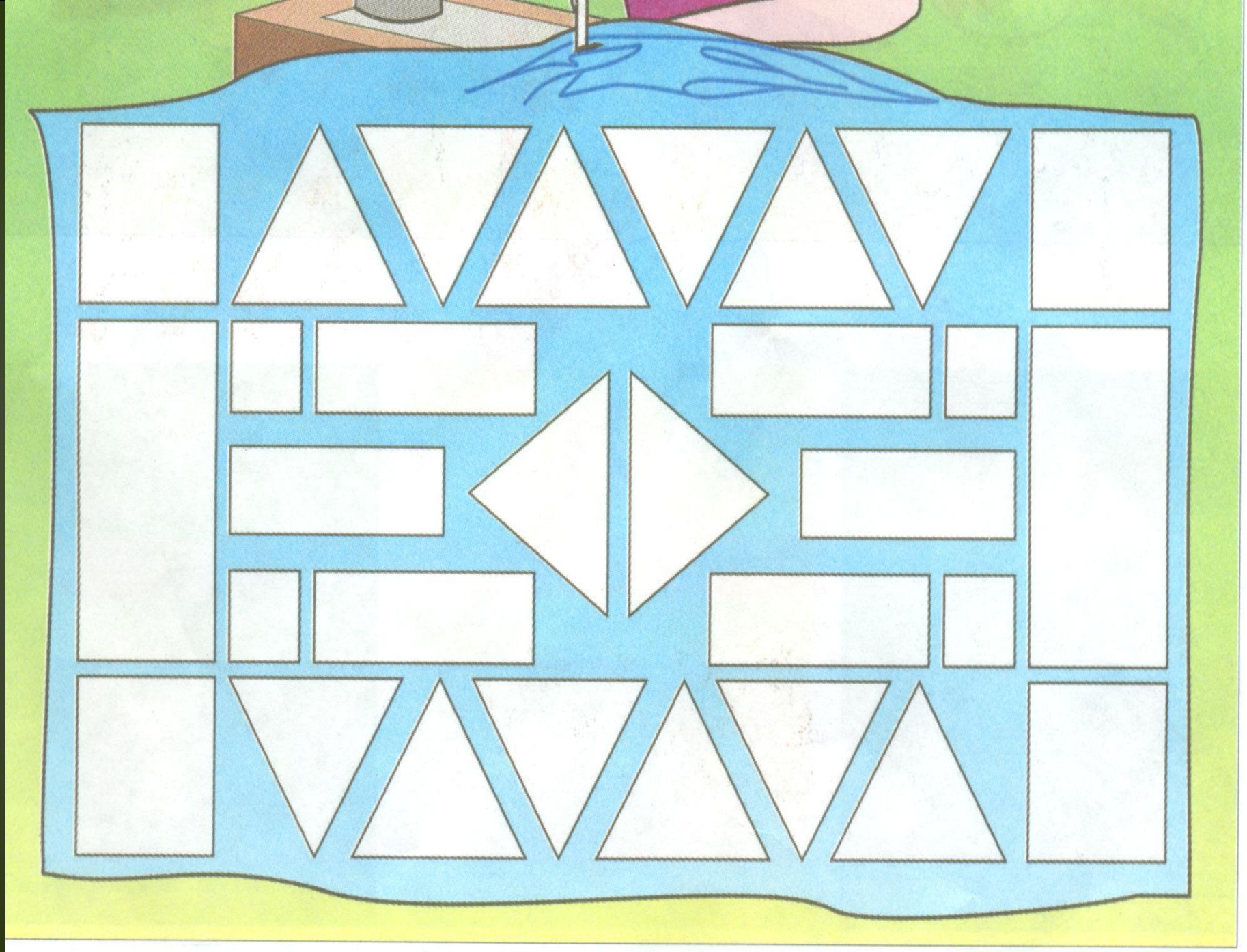

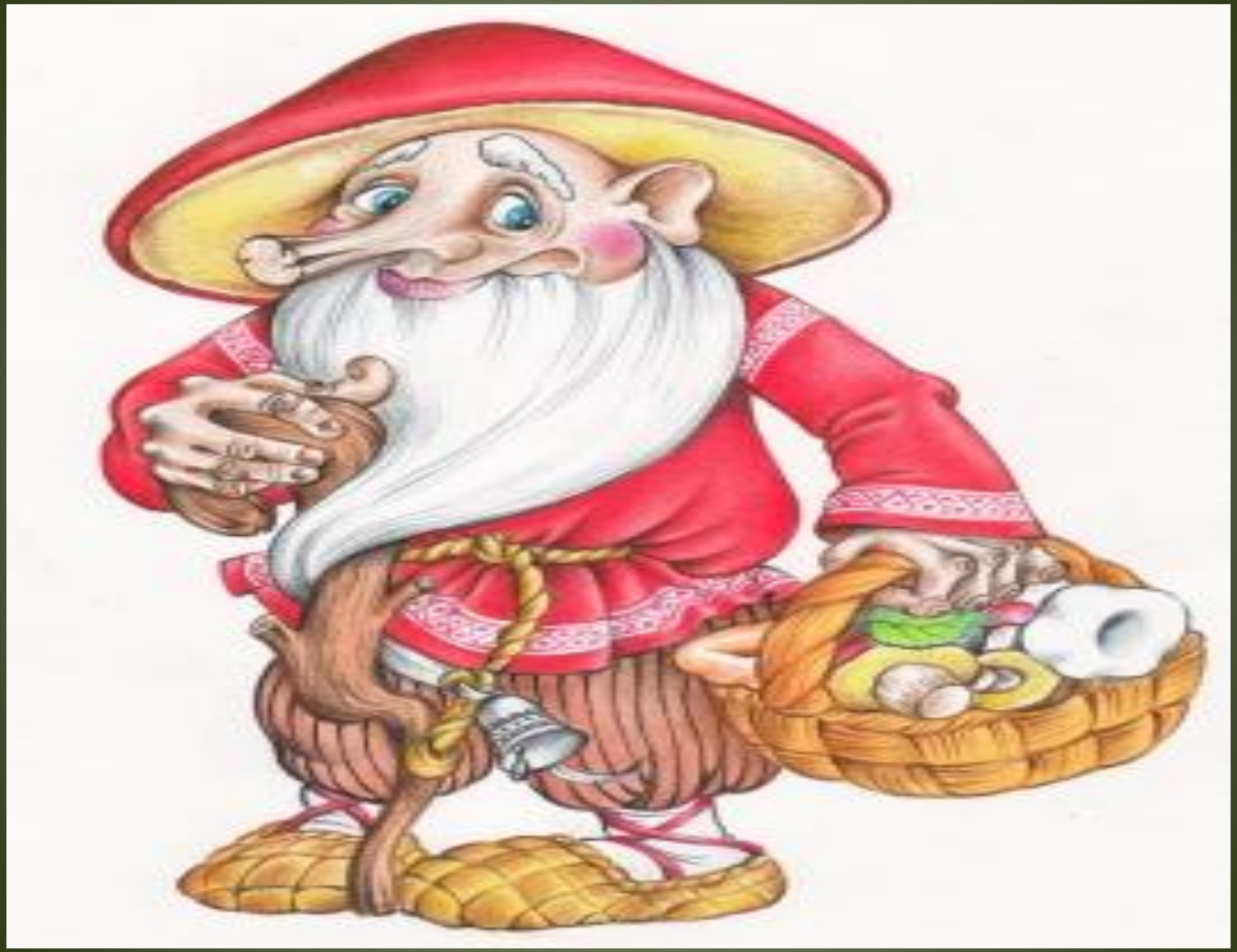

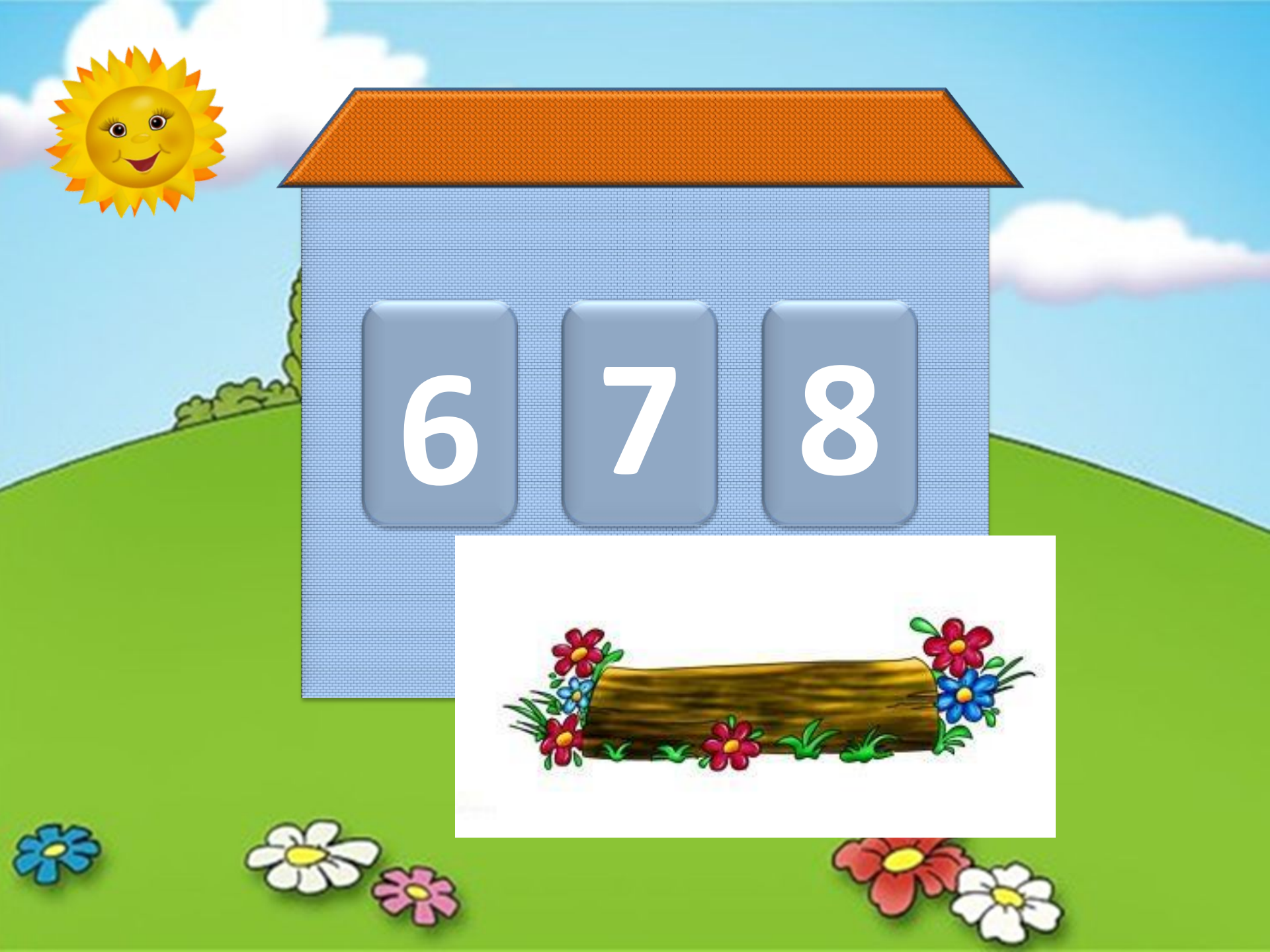
6
7
8

1 2 3

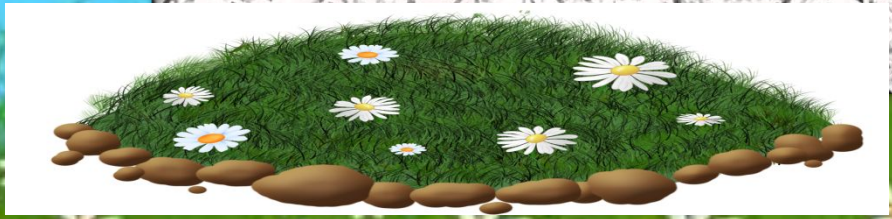

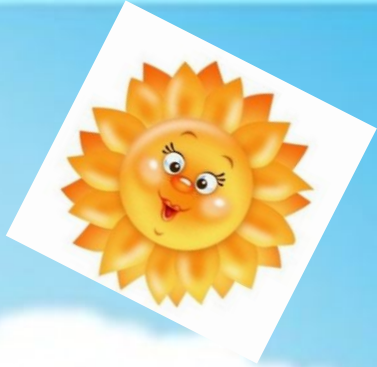

3 4 5

9 10 11