# Налево и направо.

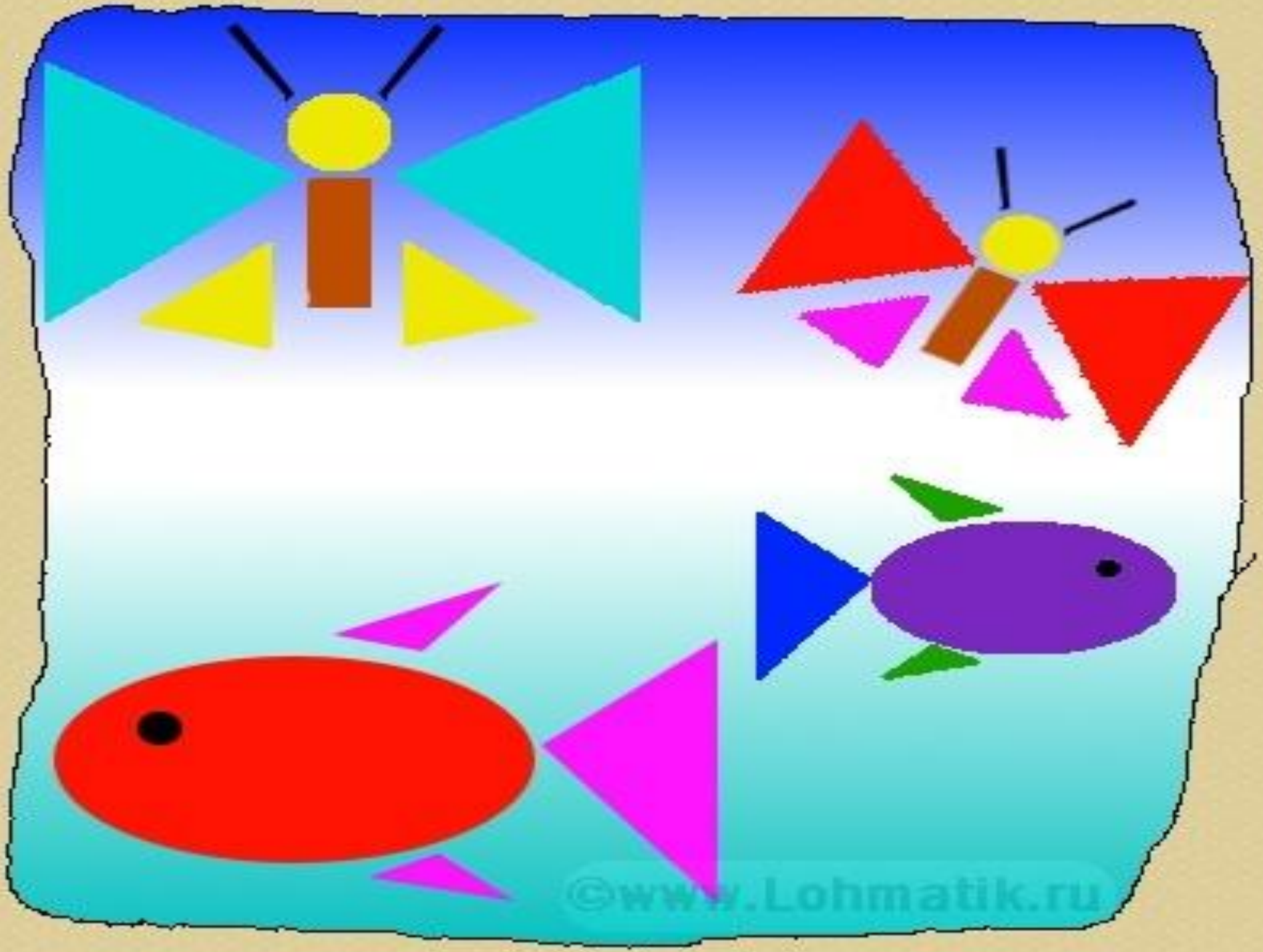
©www.Lohmatik.ru

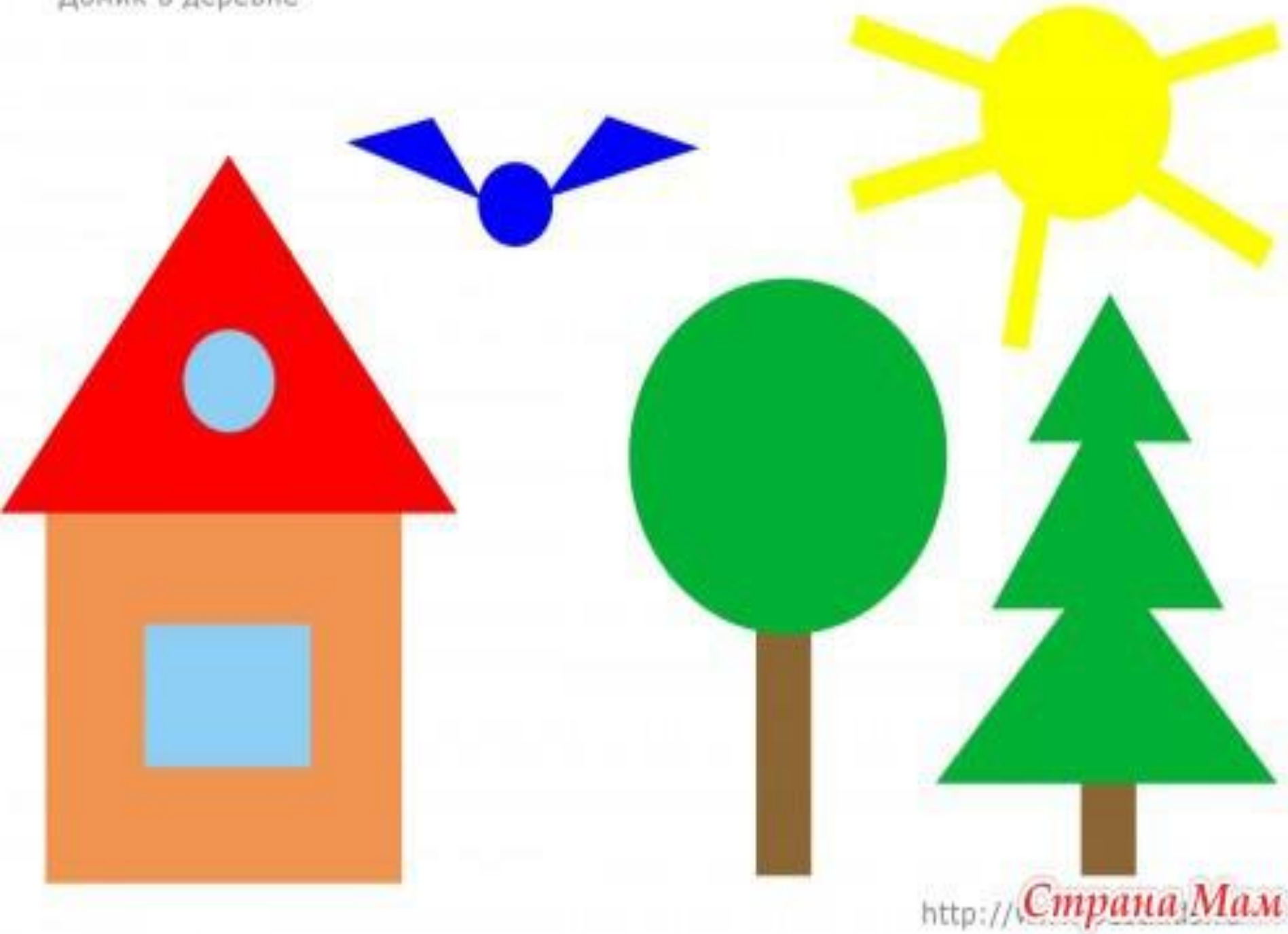

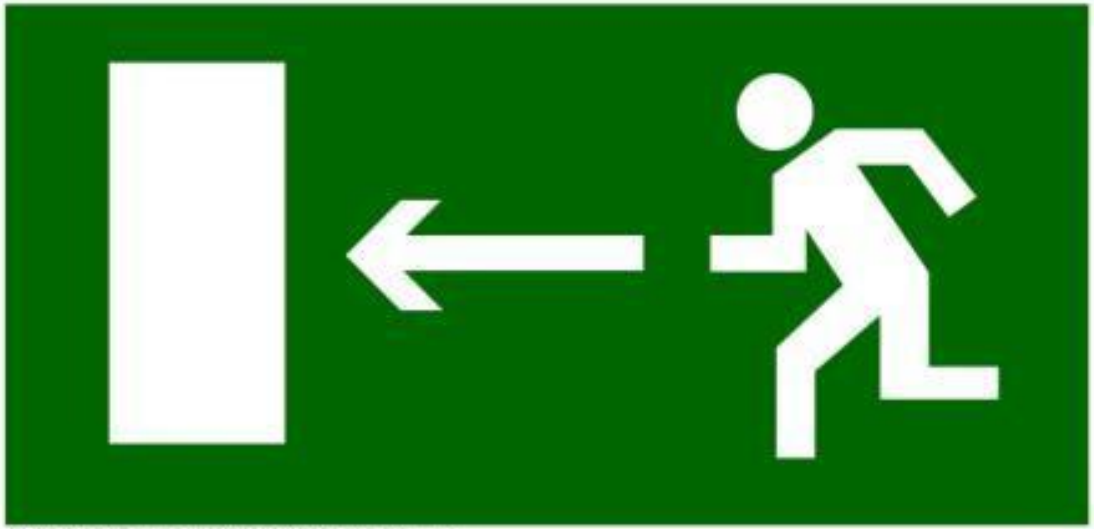

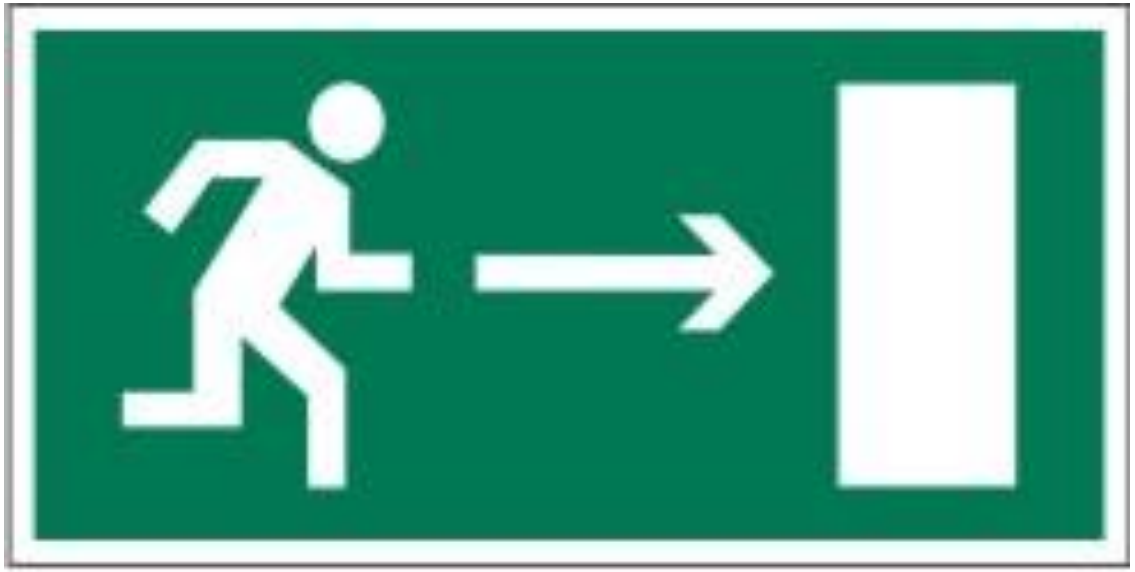

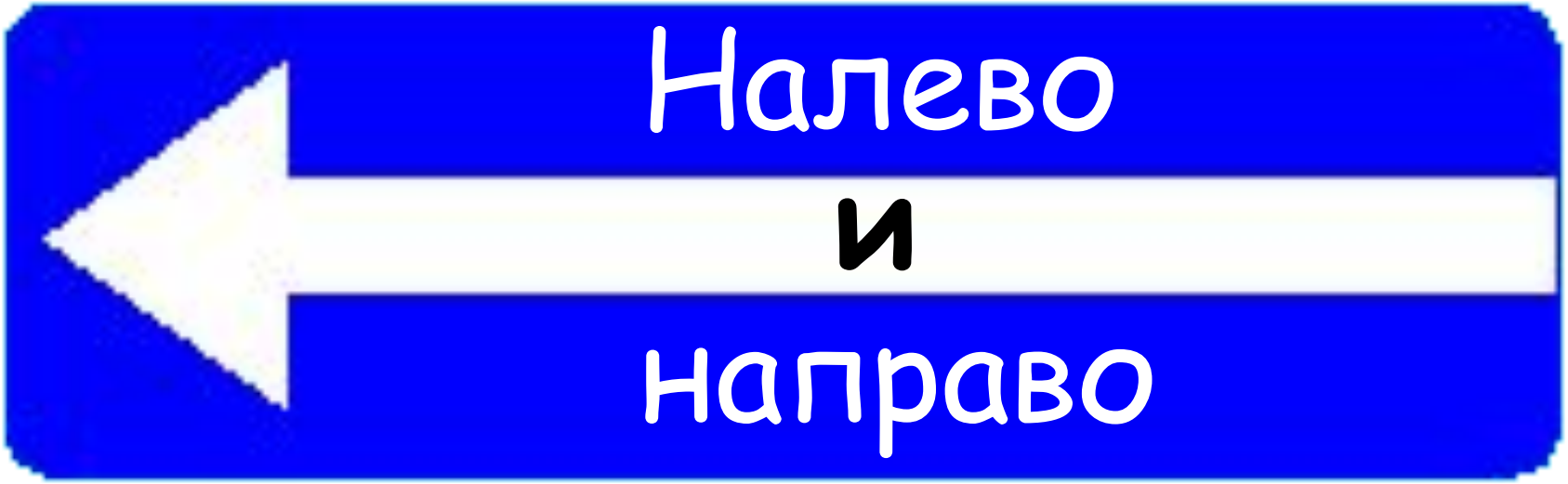

Домик в деревне

Налево
и
направо

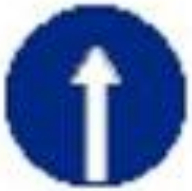

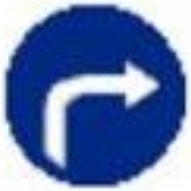

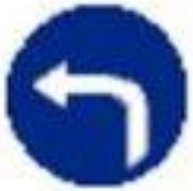

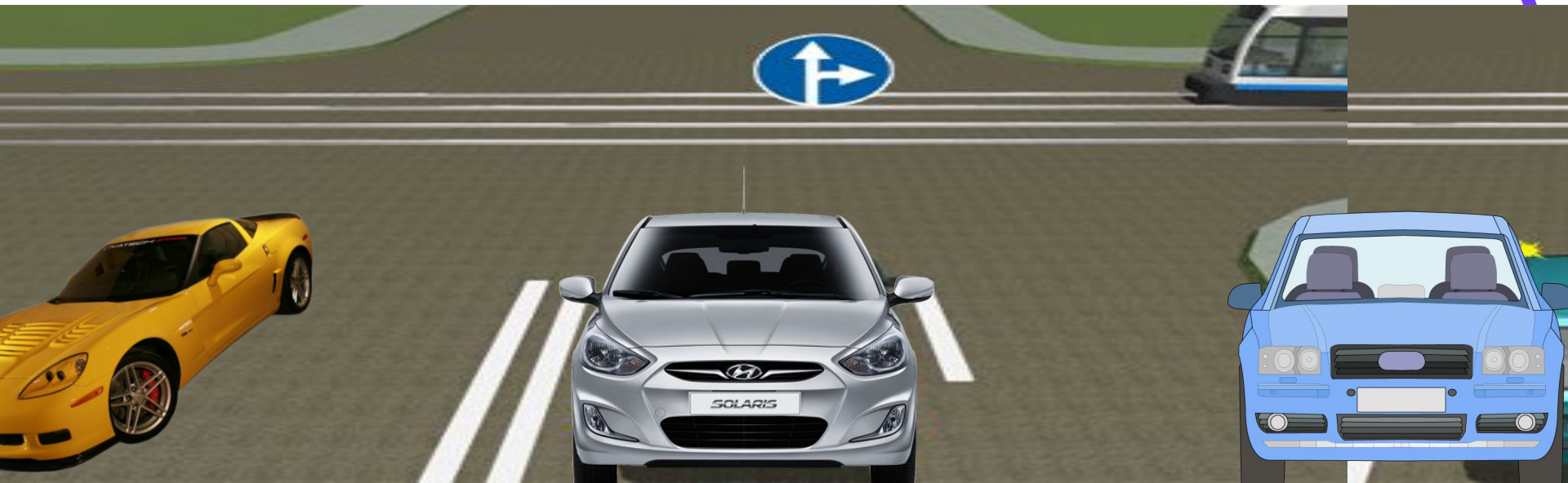
SOLARIS

9.

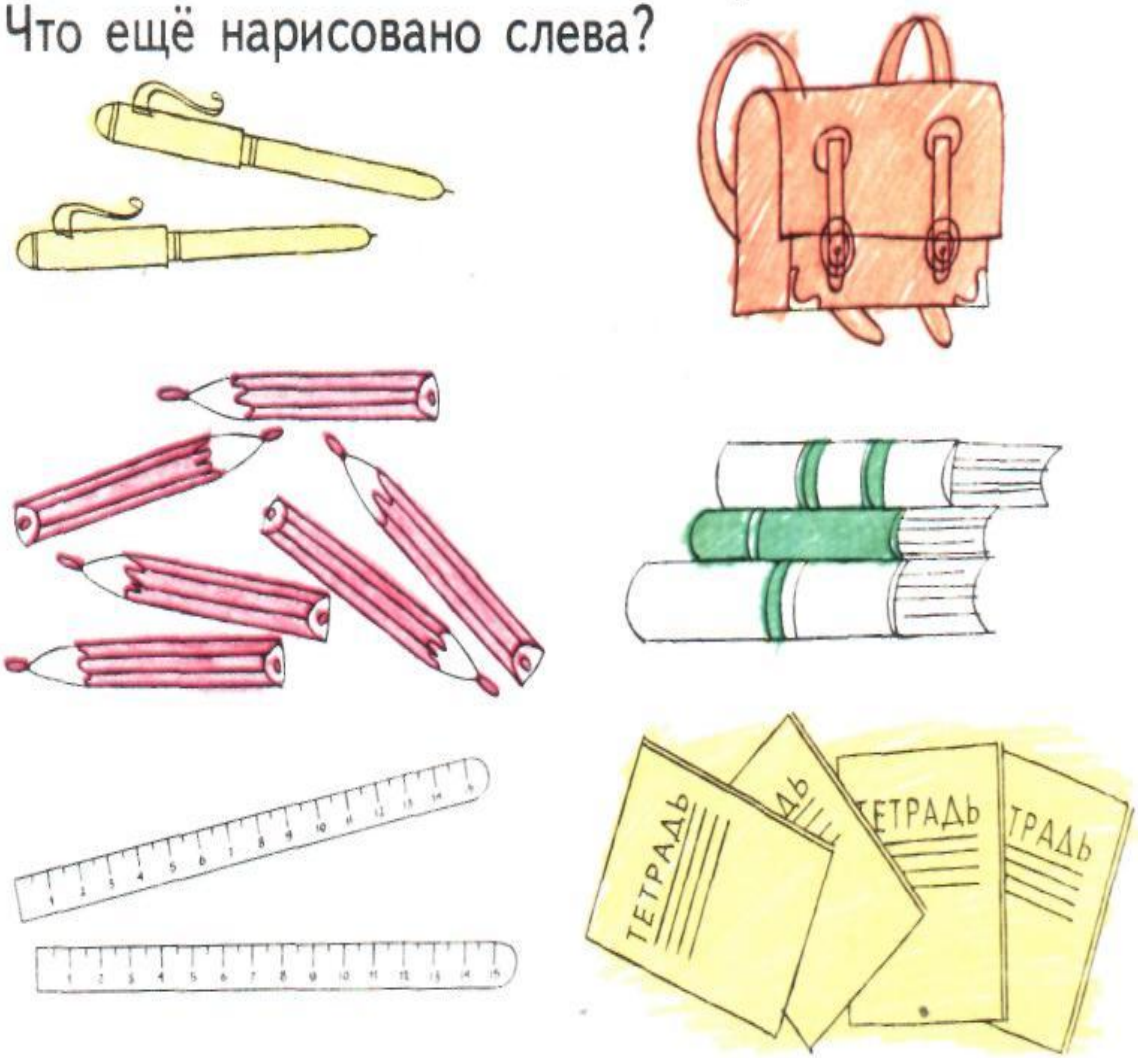

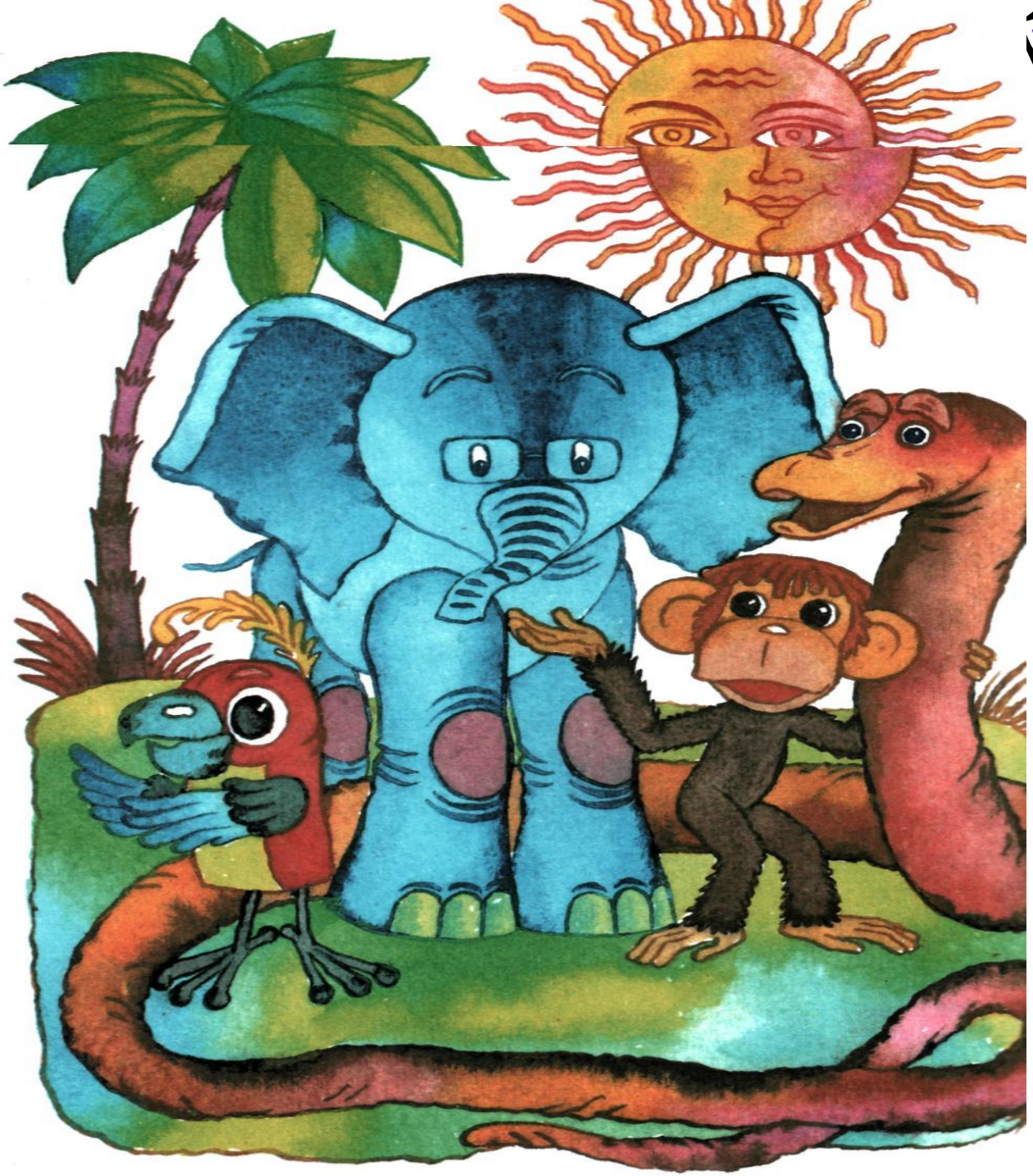

Где нарисован ранец — слева или справа?
Что ещё нарисовано справа?
Где нарисованы линейки — справа или слева?
Что ещё нарисовано слева?