Тема урока:

«Чтение и запись четырёхзначных чисел. Запись четырехзначного числа в виде суммы разрядных слагаемых. Решение арифметических задач»

Автор: Белоусова Н.Х.
учитель начальных классов
1 квалификационная категория

«От маленьких успехов к большим победам!»

•№1	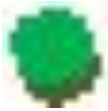
№2	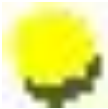
№3	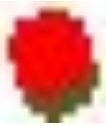
№4	
№5	
№6	
№7	
Ф.И. уч-ся	

Ч . тырехзначные числа

Задачи:

Научиться … и … четырёхзначные числа.
Сравнивать их.
Записывать их в виде … разрядных слагаемых.
… задачи

2006 , 1961,2013 ,2014 , 3754

3754

1) Три тысячи семьсот пятьдесят четыре
2) 37сотен 54единицы
3) 3 тысячи 754 единицы

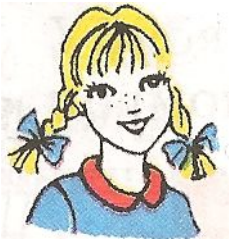

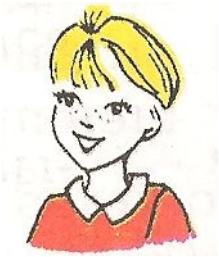

1) 3 тысячи 7 сотен 5 десятков 4 единицы
2) *37 сотен 5 десятков 4 единицы*
3) *375 десятков 4 единицы*

275 4295

2700 2693

Самостоятельная работа

№ 162

1 вариант- 1столбик

2 вариант- 2 столбик

Гимнастика для глаз.

Рисуй глазами треугольник.
Теперь его переверни
Вершиной вниз.
И вновь глазами
По сторонам его веди.
Нарисуй теперь квадрат
Получилось? Очень рад.
Глазки нас благодарят,
Поморгать нам всем велят.
Плавно глазками моргаем,
Потом глазки закрываем.
Чтобы больше было силы,
К ним ладошки приложили.
Раз, два, три, четыре, пять
–Можно глазки открывать!

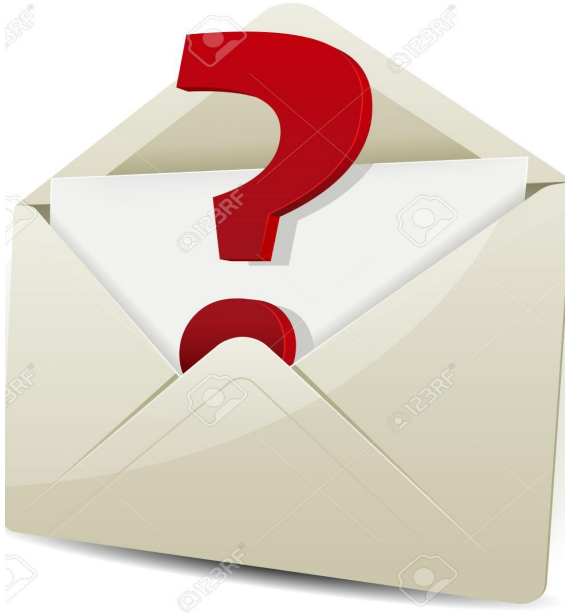

7000+ 89

7000+
800+9

7800+ 9

7809

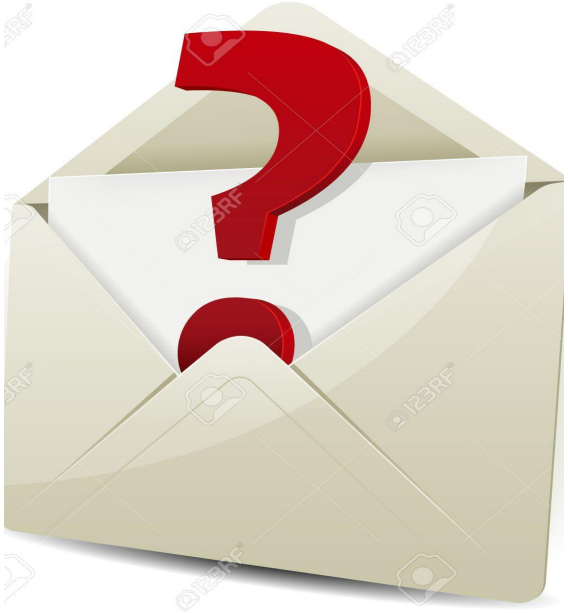

5000+
100+1

500+ 1

5000+ 1

5001

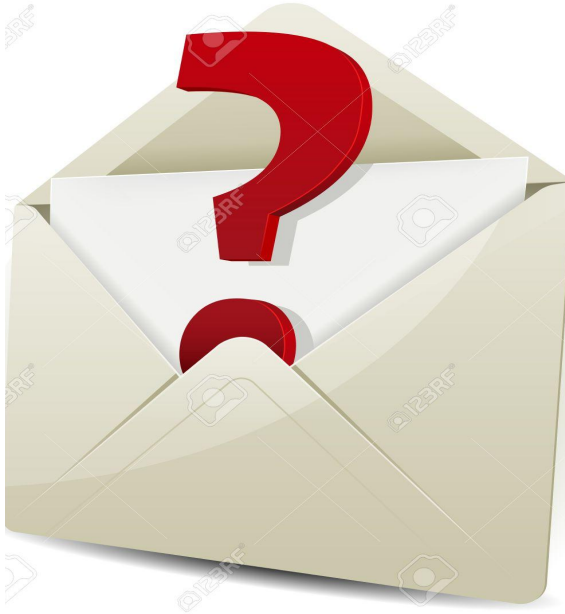

1000+ 56

1000+
500+6

1000+600+
5

1506

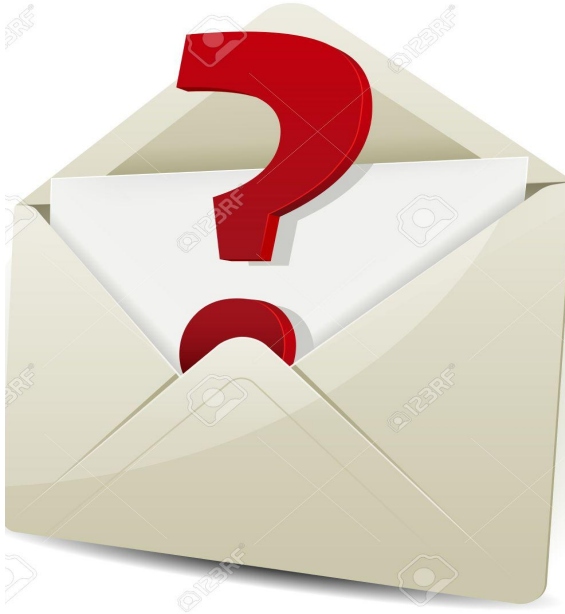

200+ 22

2000+ 20

2000+200

2200

4000+50
0+90

4000+59

4000+50
0+9

4590

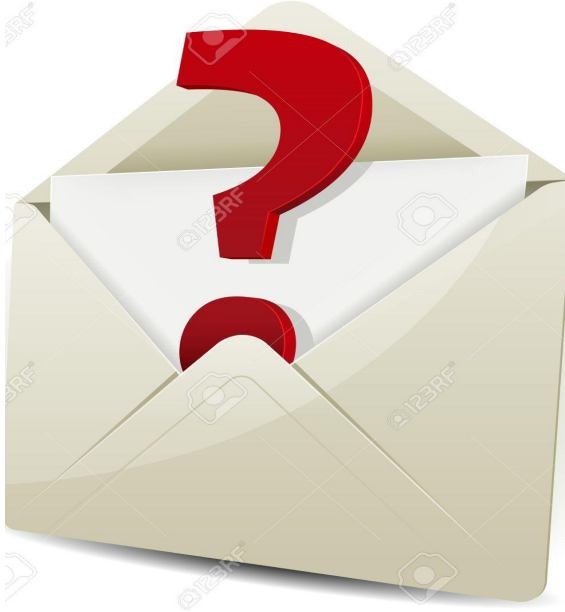

4000+60
+7

4000+60
0+7

400
+60+7

4607

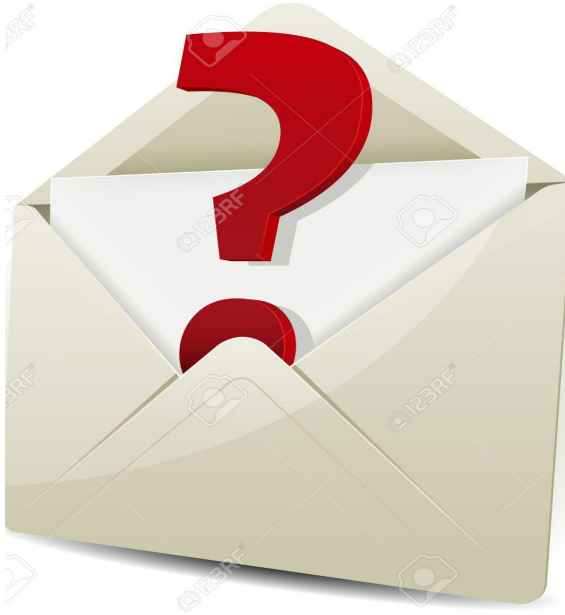

700+5
4

7000+
50+4

7050+
4

7054

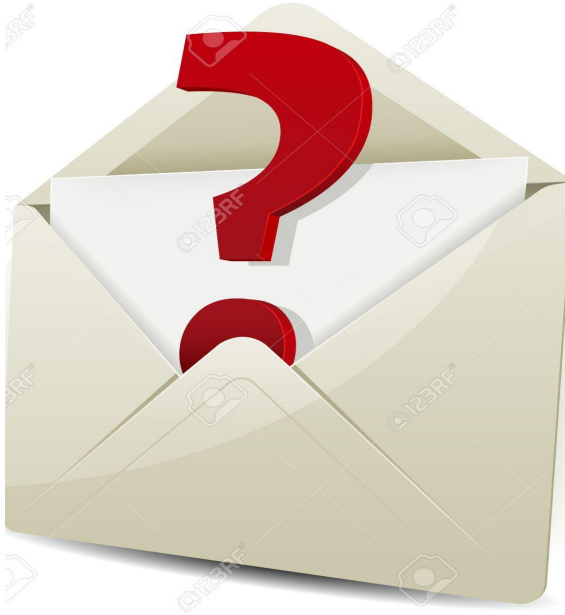

3000+ 500+4 0

3000+ 504

3500+ 40

3540

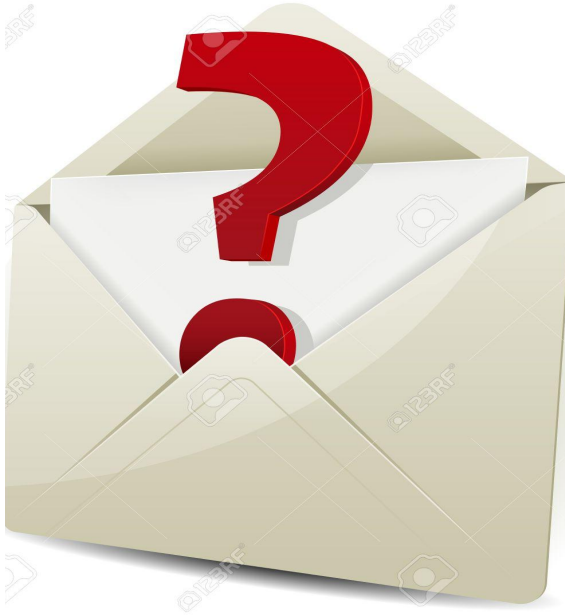

Задача 164

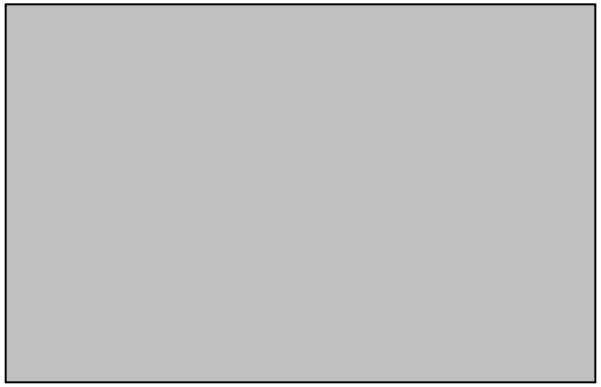

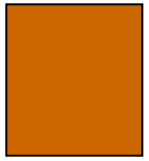

План

1. Перевести м. в дм.
2. Найти S комнаты
3. Найти S квадратной плитки.
4. Узнать, сколько раз S квадратной плитки укладывается в S комнаты.

2800 кв.дм , 280 кв.дм, 2800 дм

4 кв.дм , 40 дм,

70 дм, 700 п. ,

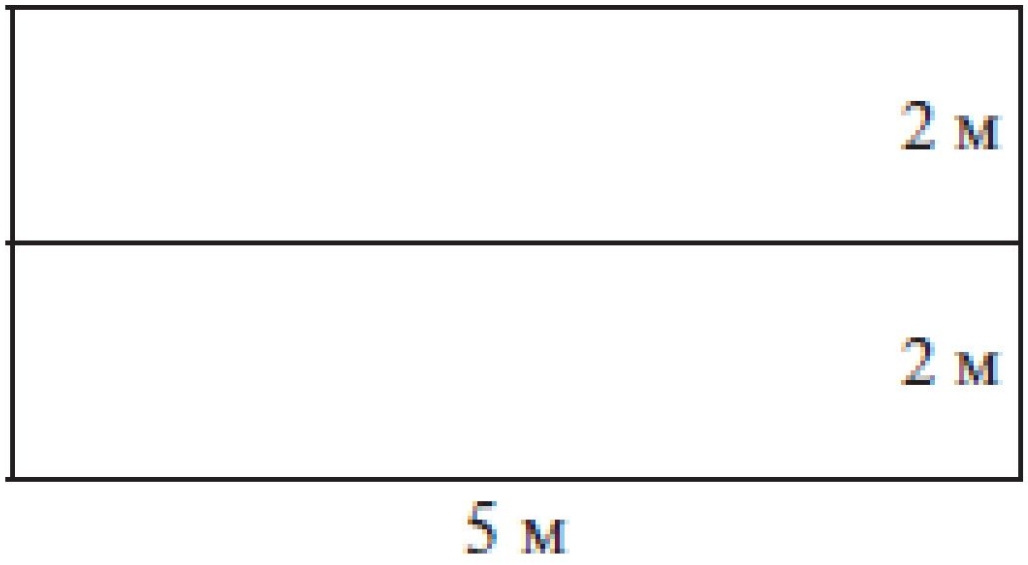

1) 4:2= 2- полоски

2) 5*2=10 –метров

(5*4):2=10 (м)

75:15

60:10

4*3

3*4

12:3

12:4

Тест «Проверь себя».

700	1235	4052	5021	40	5230	6104

Домашнее задание

1 уровень: № 157

2. уровень: № 166

№ 1	
№ 2	
№ 3	
№ 4	
№ 5	
№ 6	
№ 7	
Ф.И. уч-ся	

Определи своё настроение

отличное

я был(а) уверен(а) в себе

мне было трудно

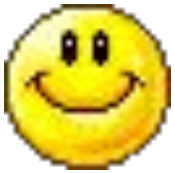

я устал(а)

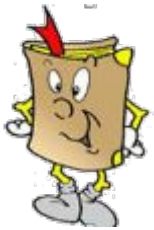