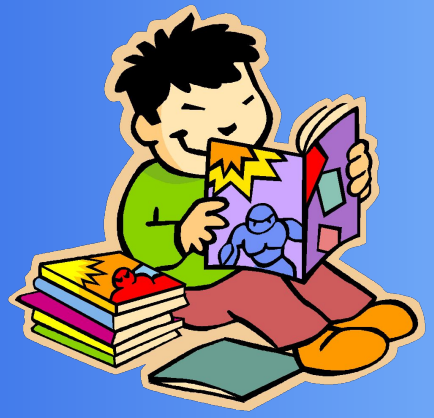

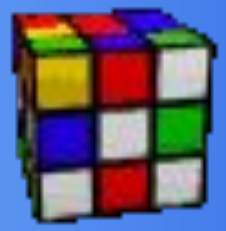

МАТЕМАТИКА

1 класс

Упражнения для устного счёта

Содержание.

1. Счёт предметов
2. Сравнение предметов
3. Состав чисел
4. Пример по рисунку
5. Вопросы на внимание
6. Задачи на нахождение остатка.
7. Задачи на сравнение

СКОЛЬКО?
Покажи нужную цифру

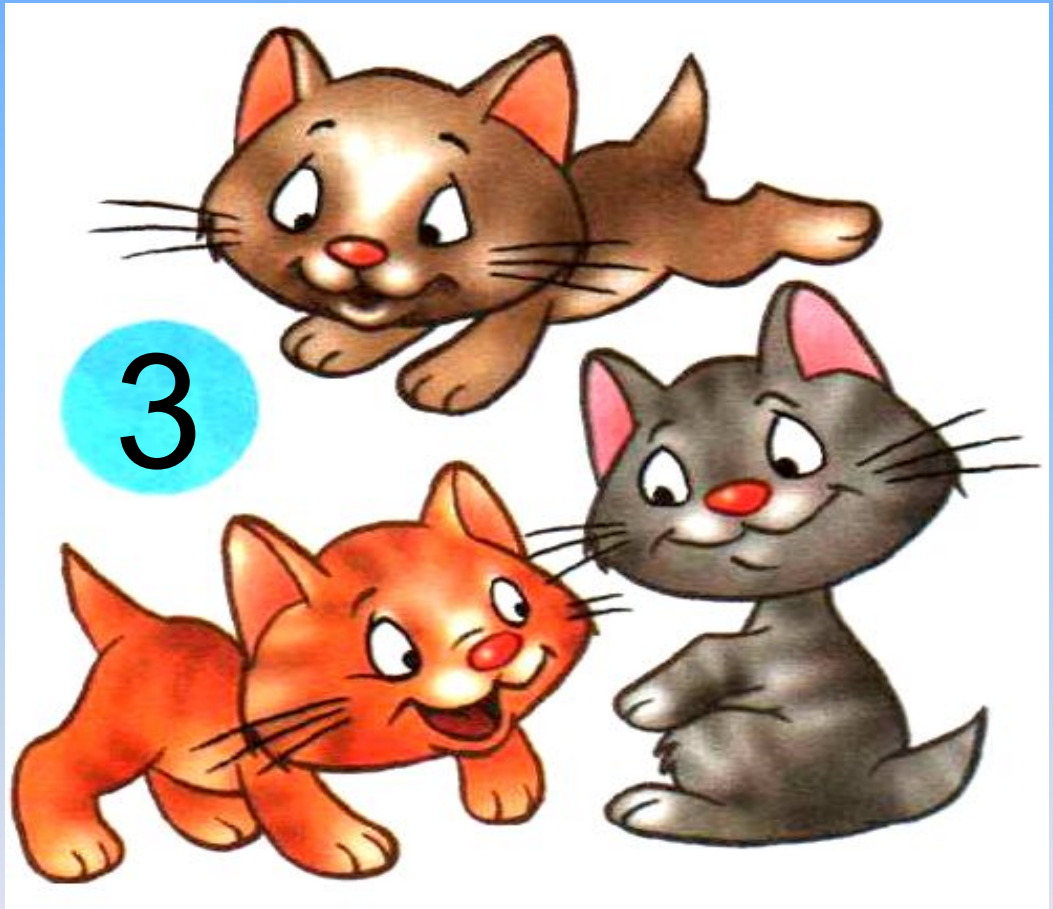

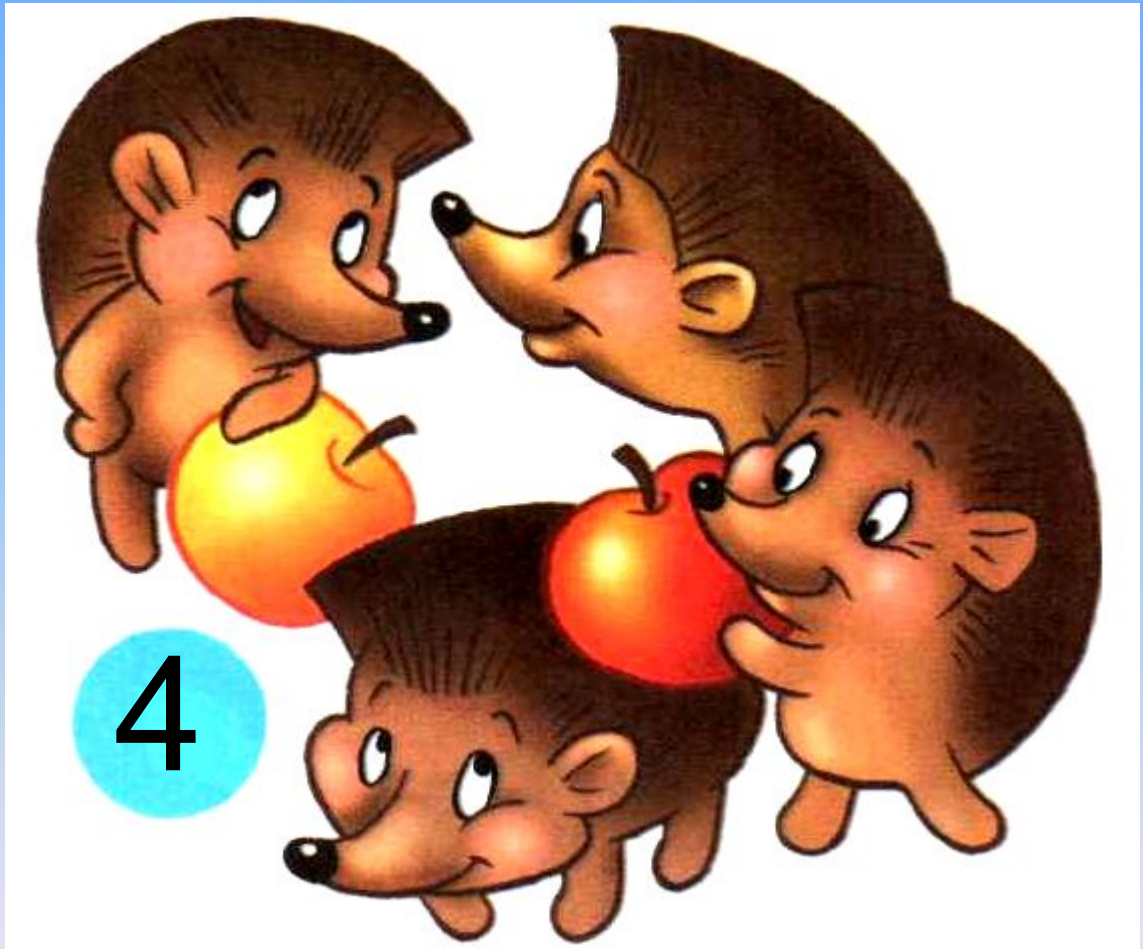
4

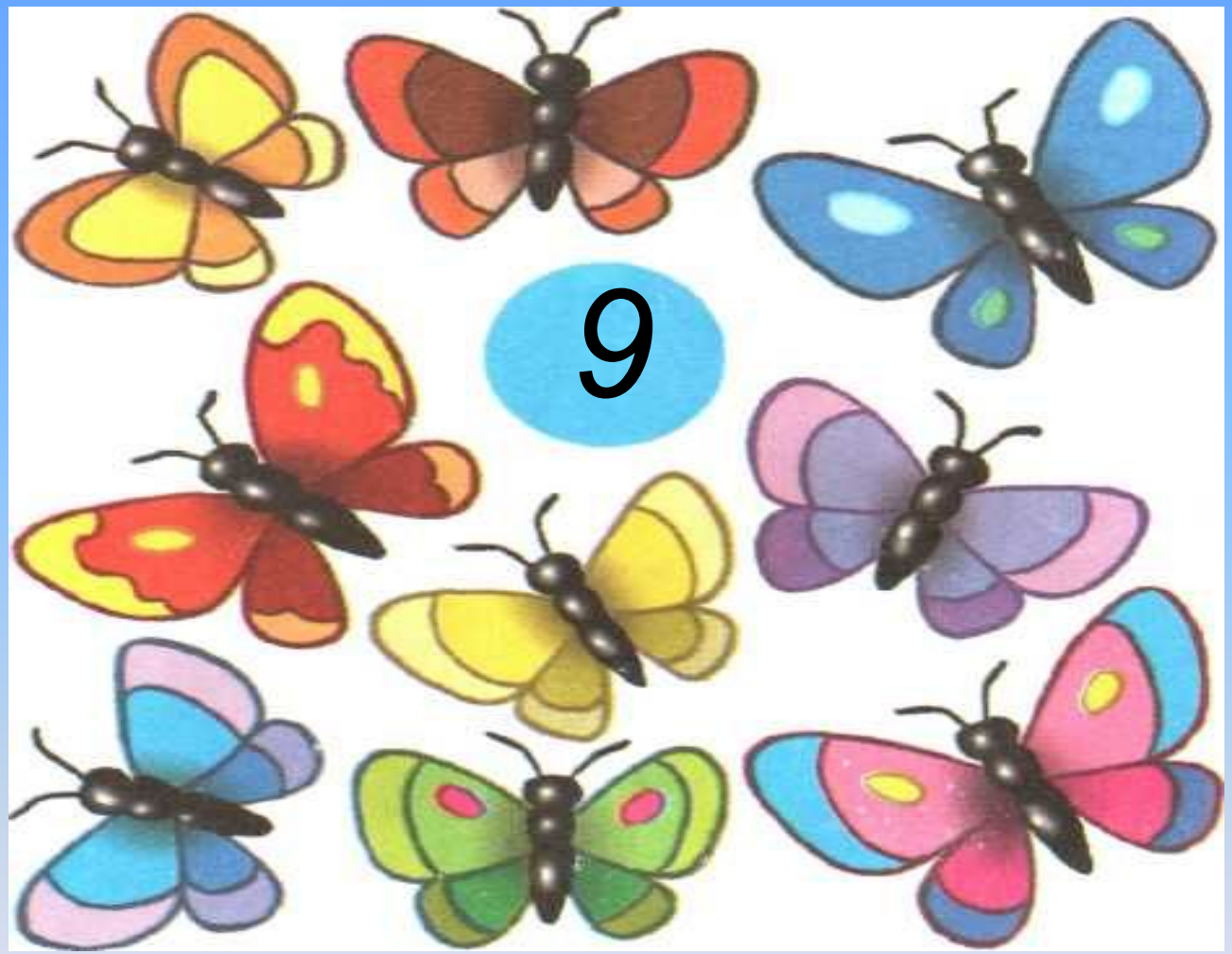
9

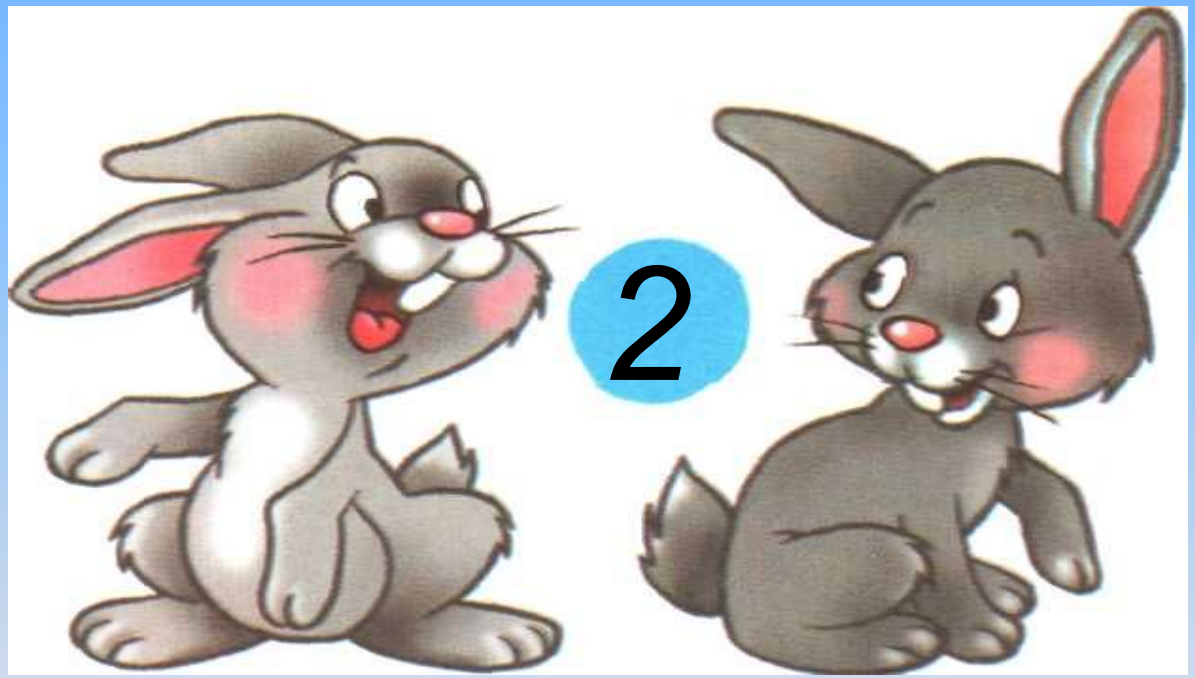
2

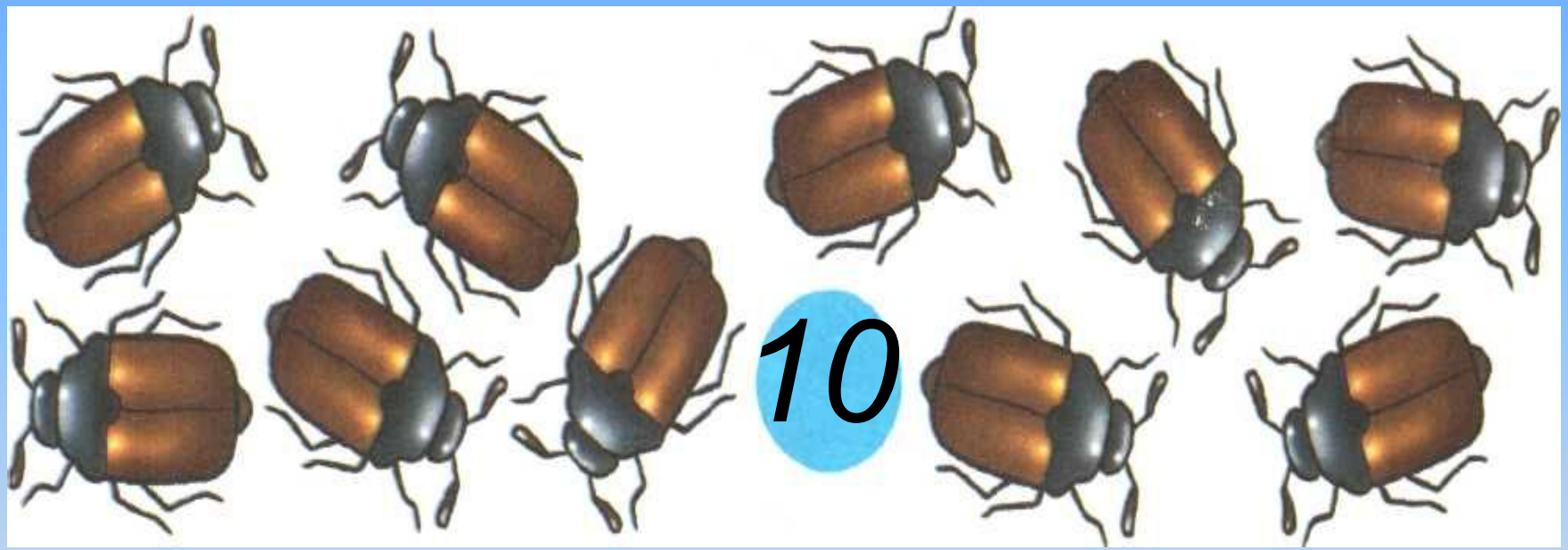
10

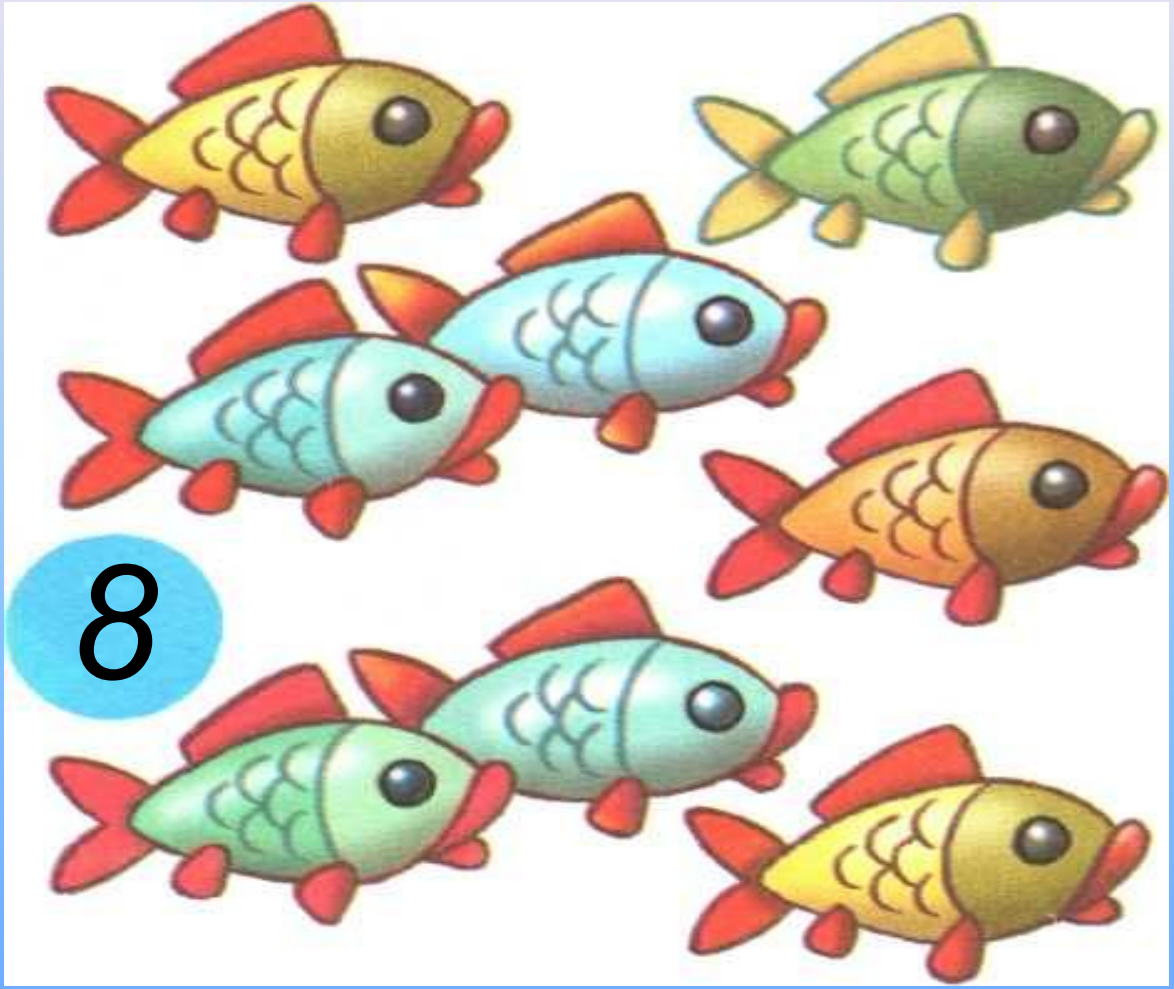
8

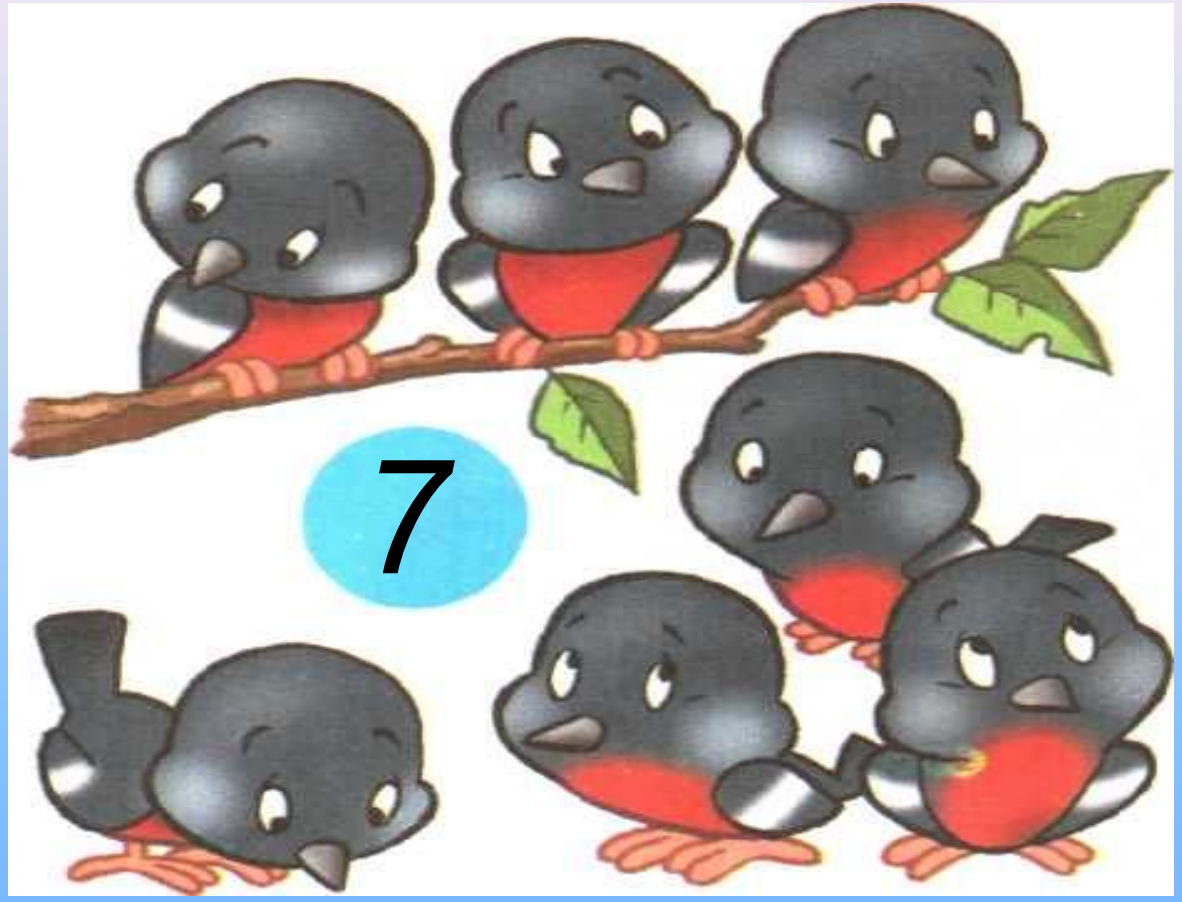
7

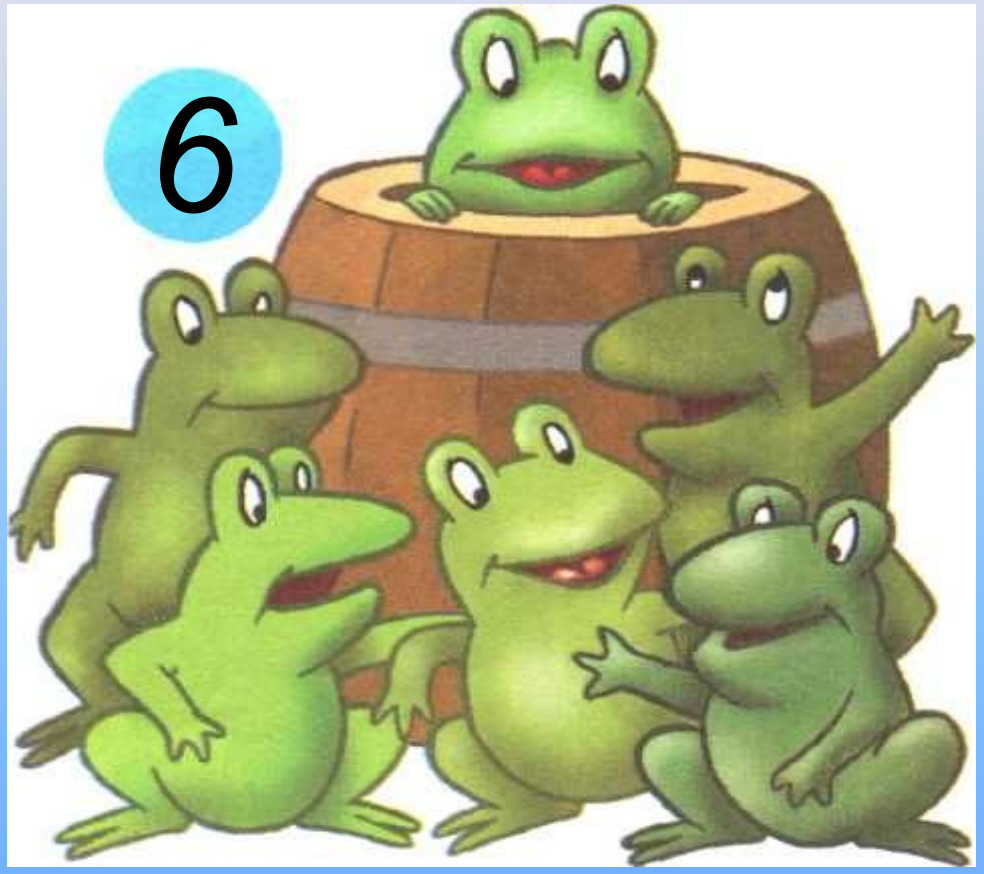
6

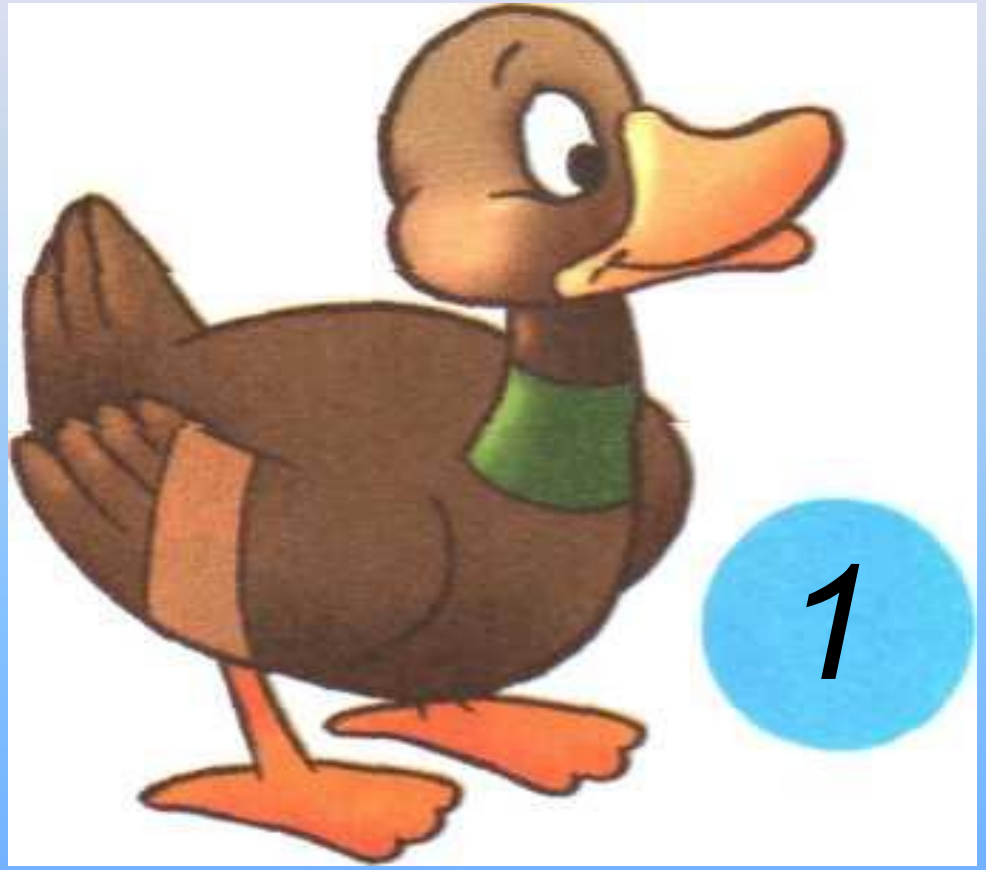
1

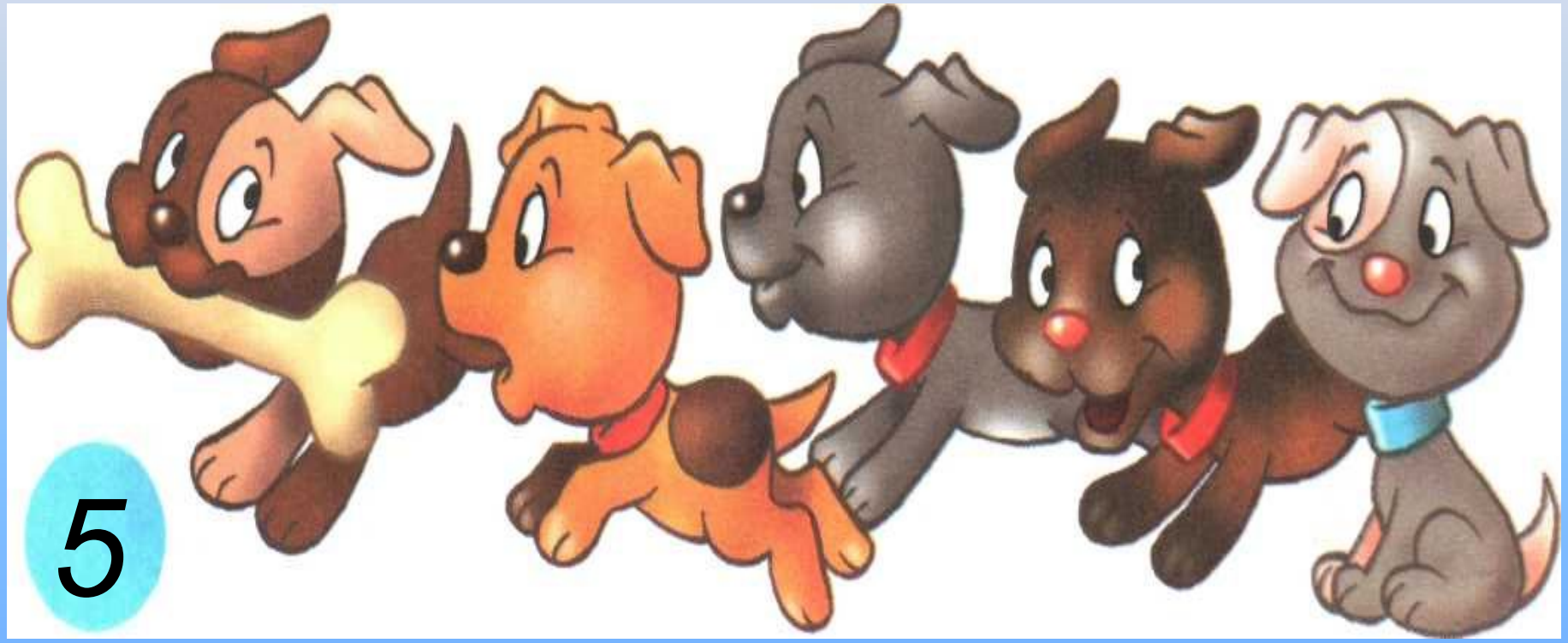
5

СРАВНИ

Покажи знаки: < > =

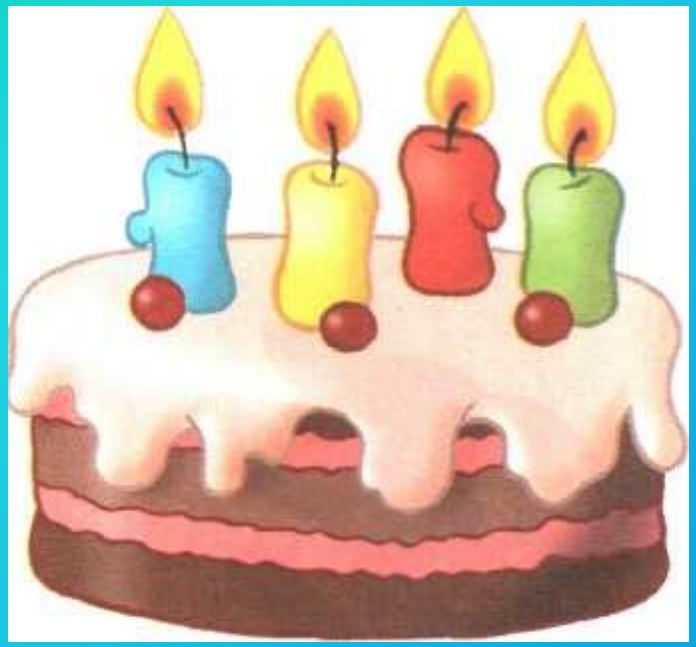

<

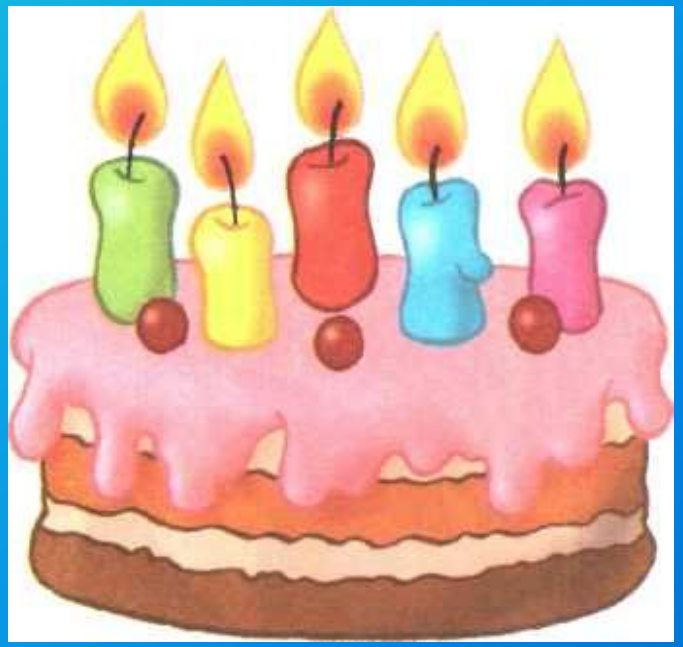

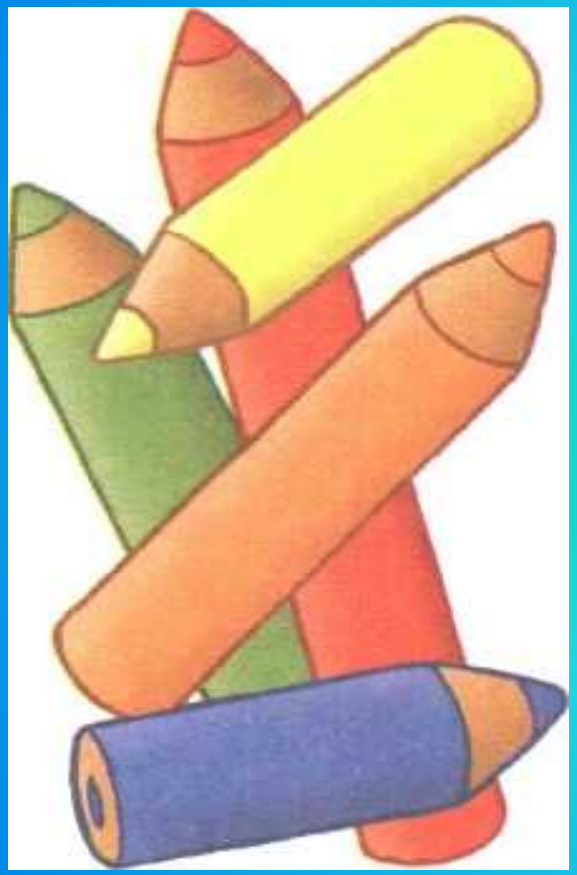

=

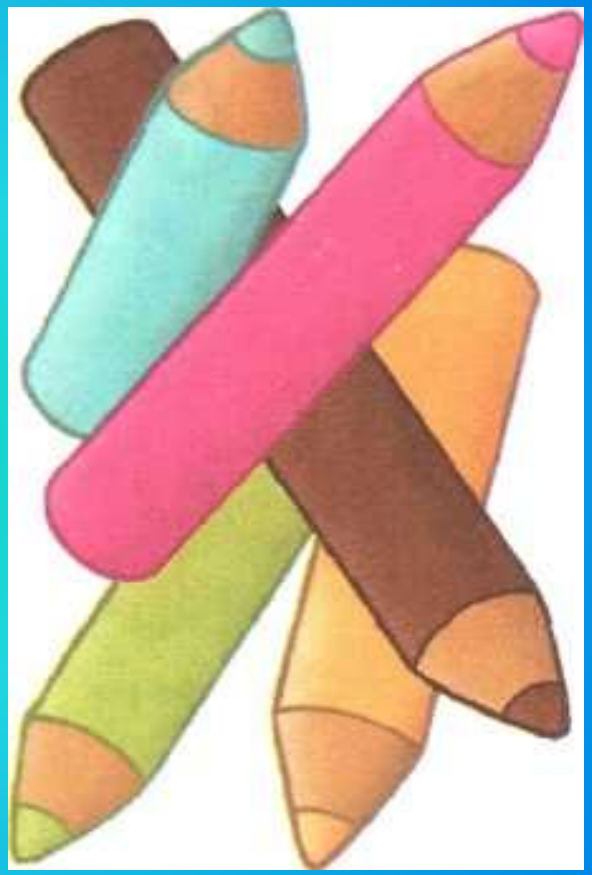

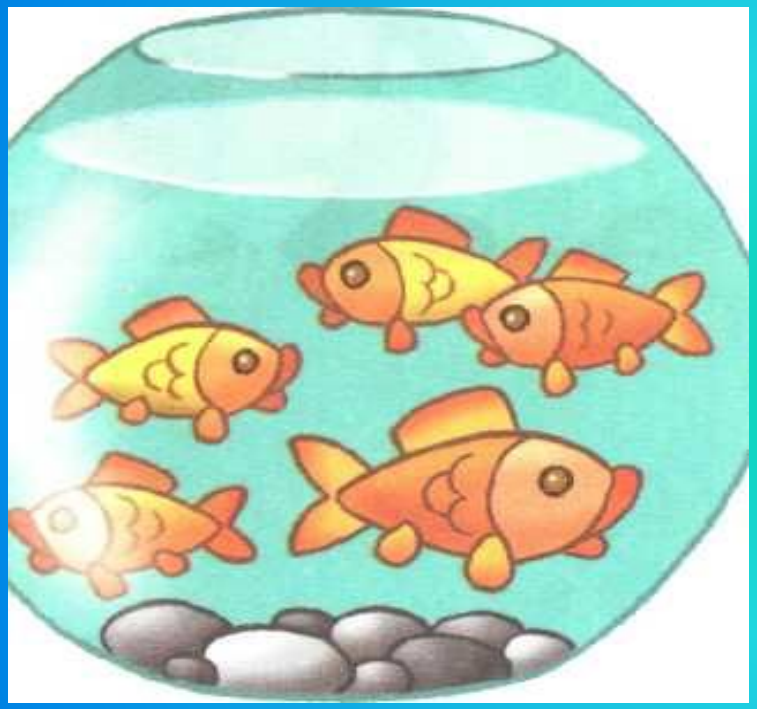

>

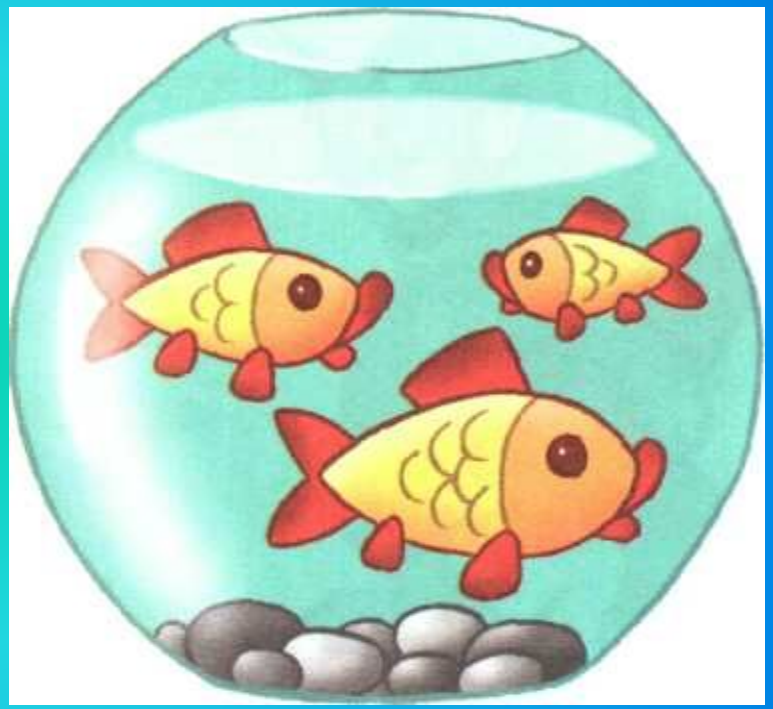

Состав чисел.

Сколько предметов нужно добавить, чтобы получилось данное число?

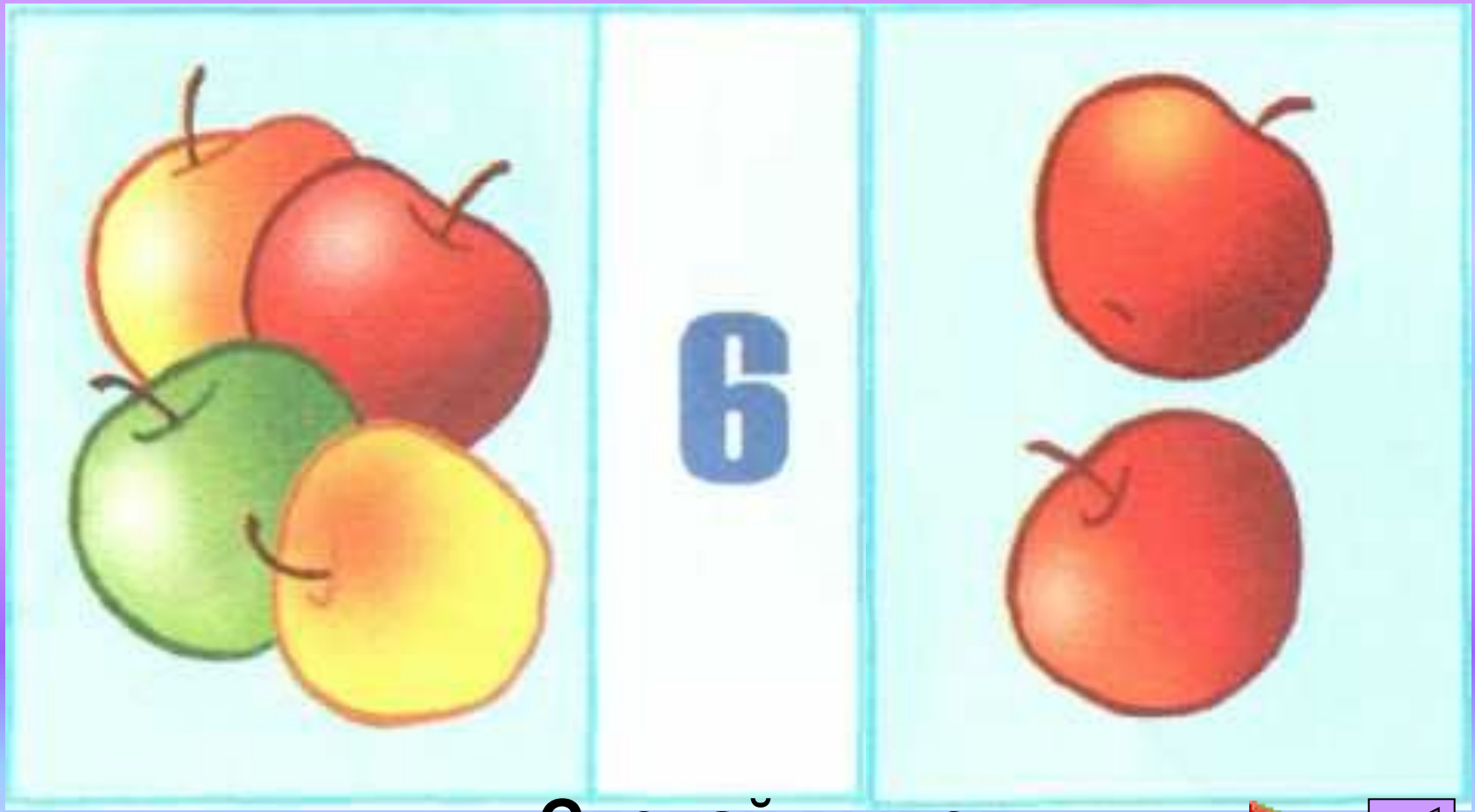

Сделай вывод

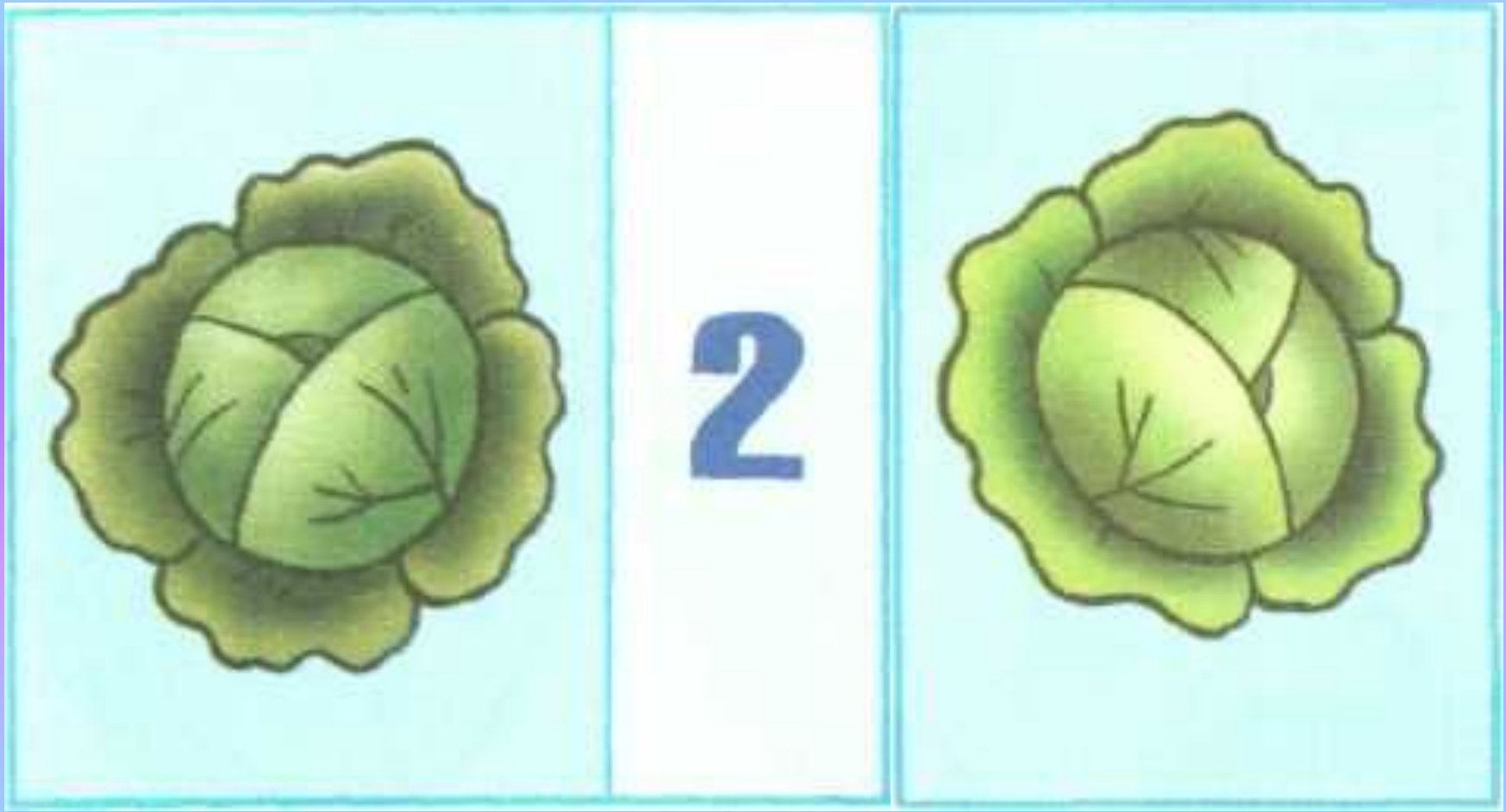
2

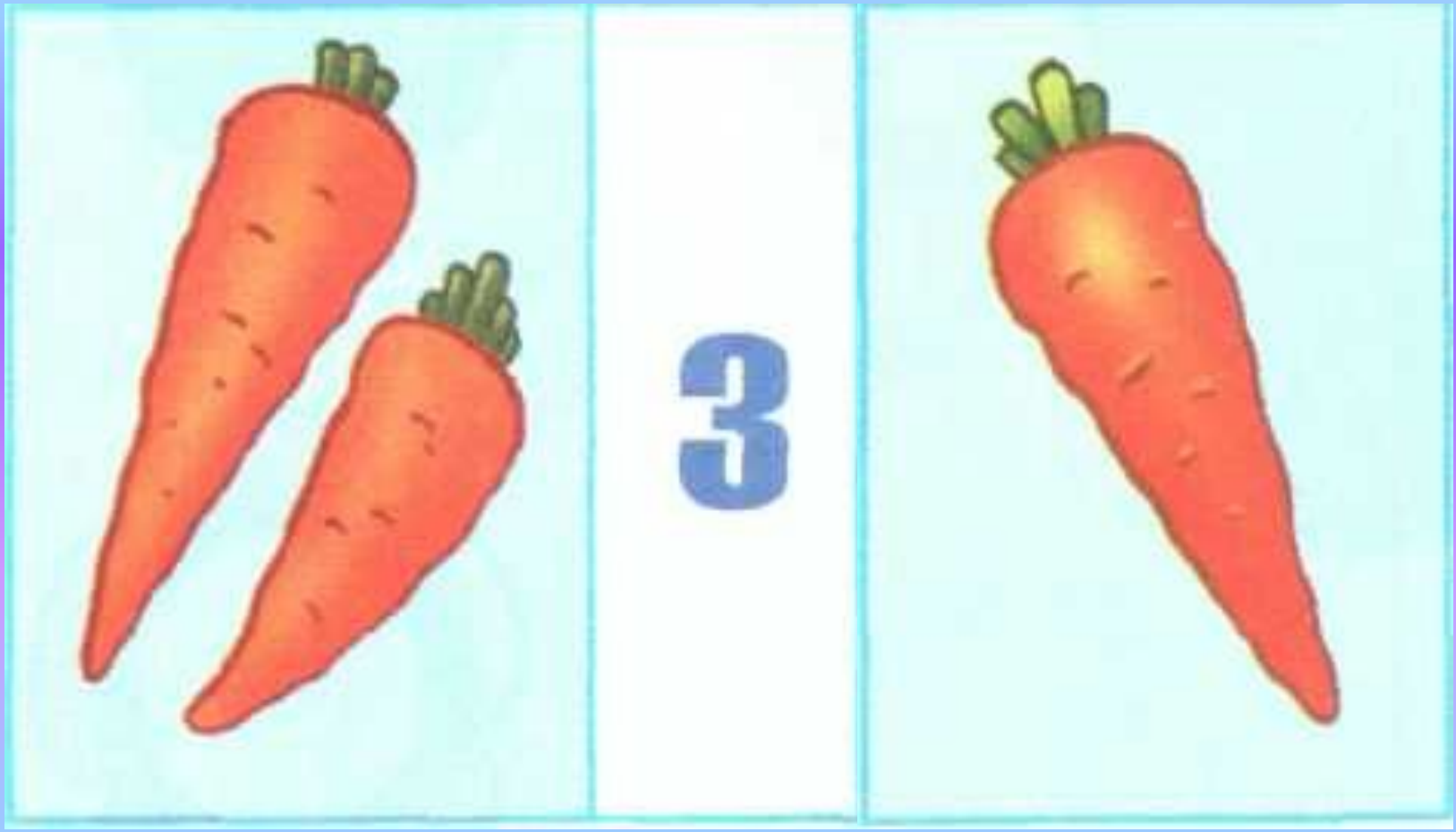
3

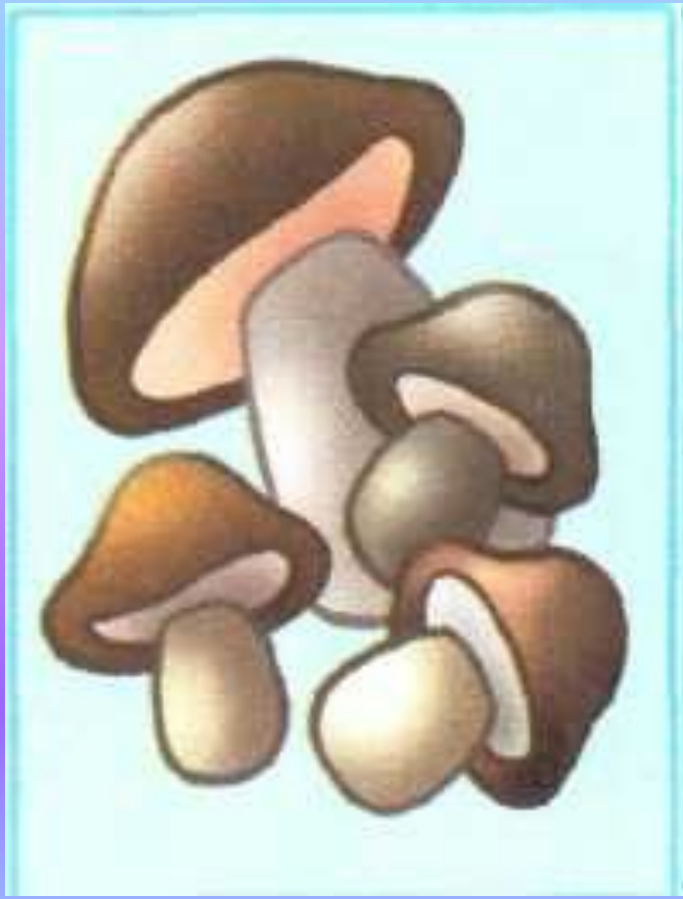

7

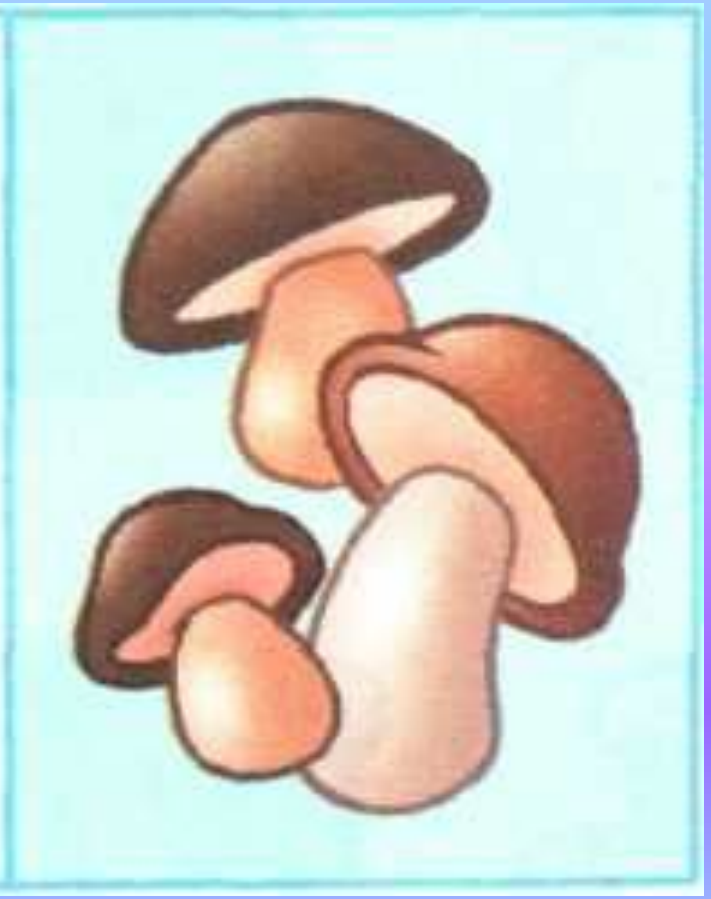

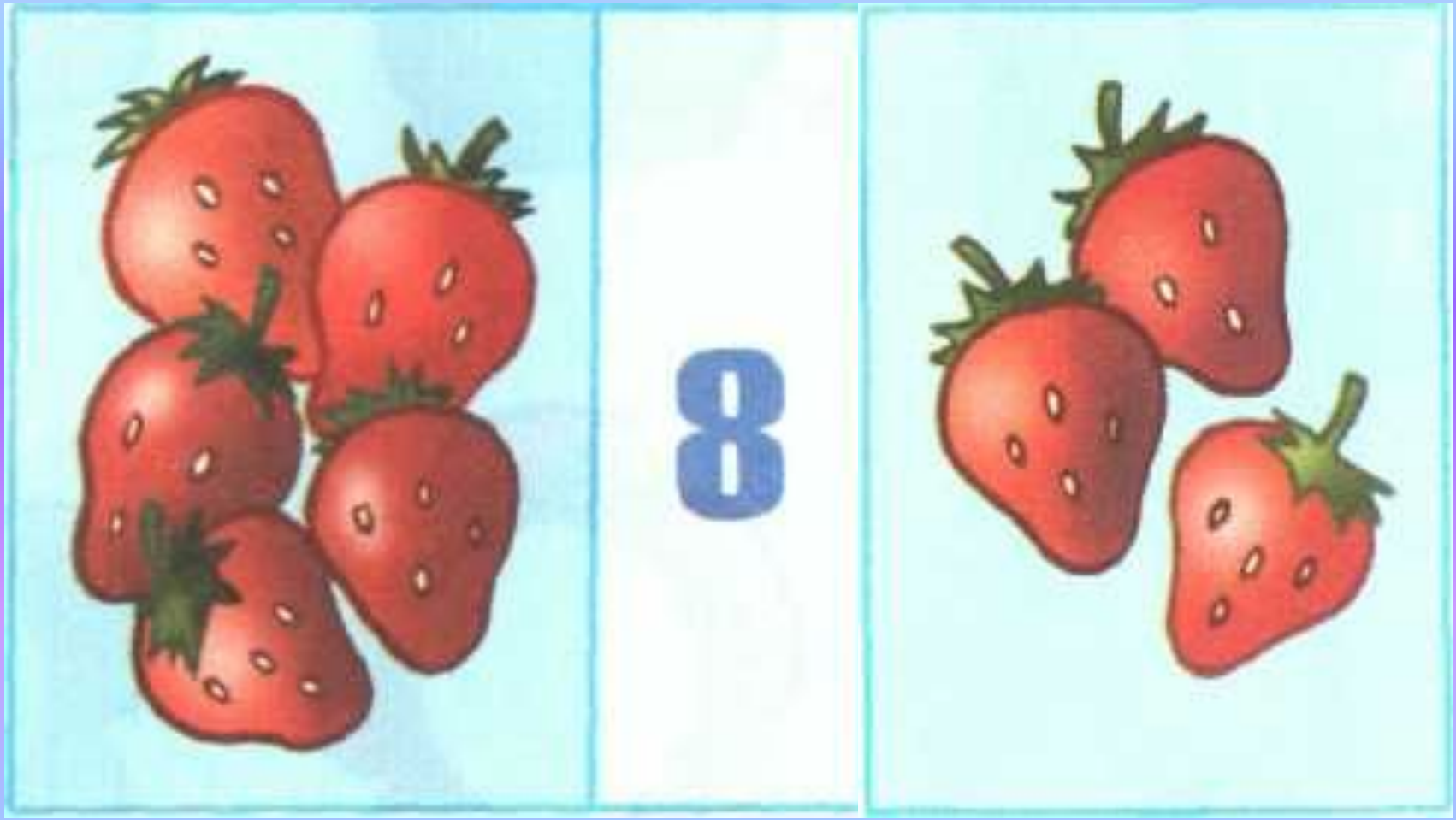
8

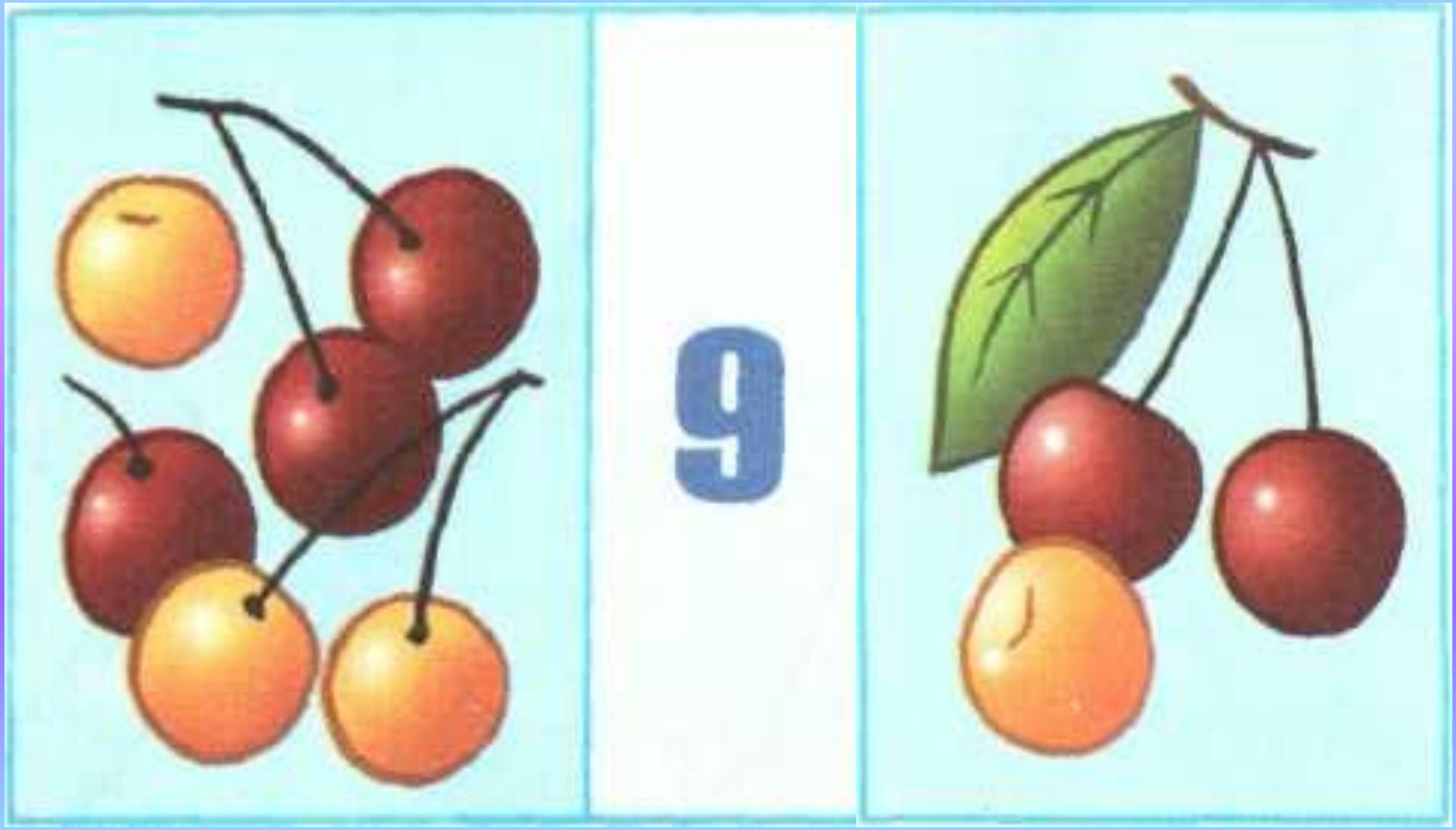
9

Составь пример по рисунку

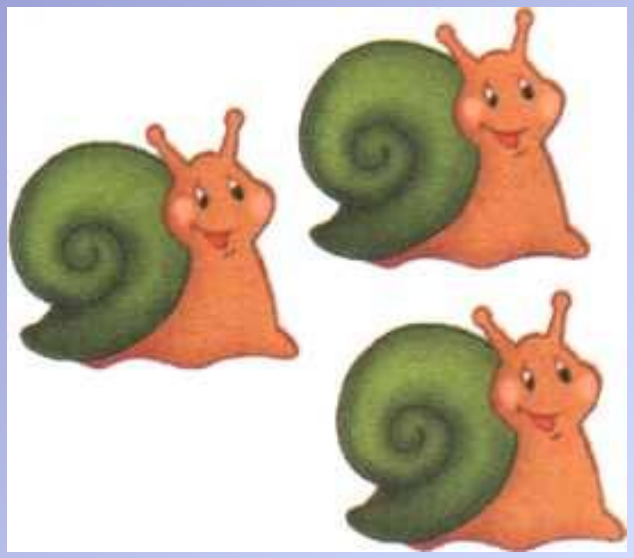

+

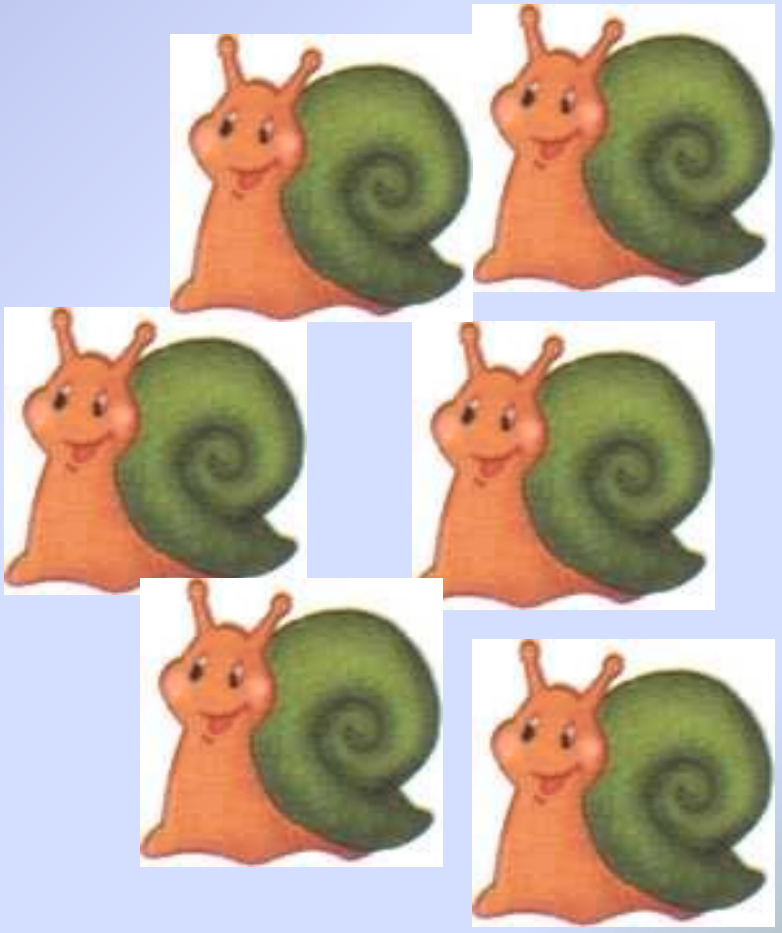

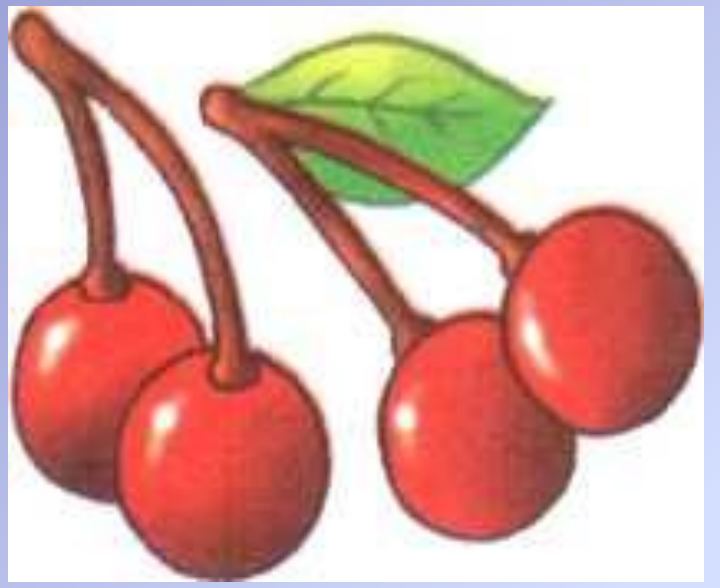

+

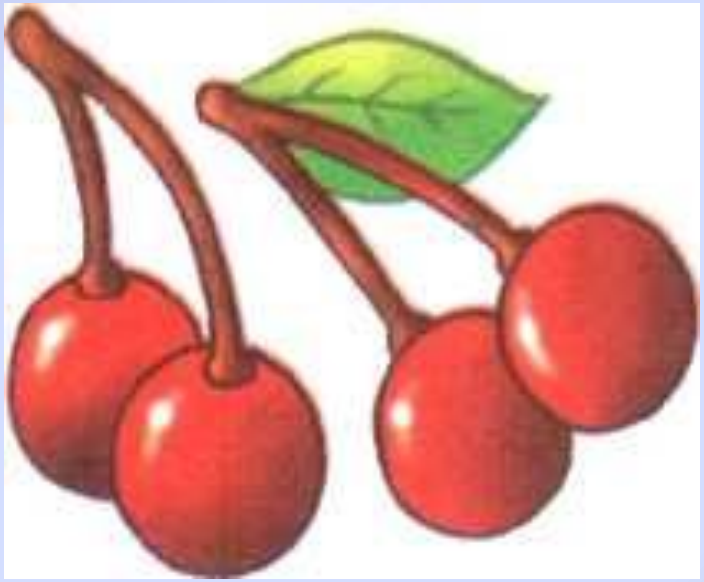

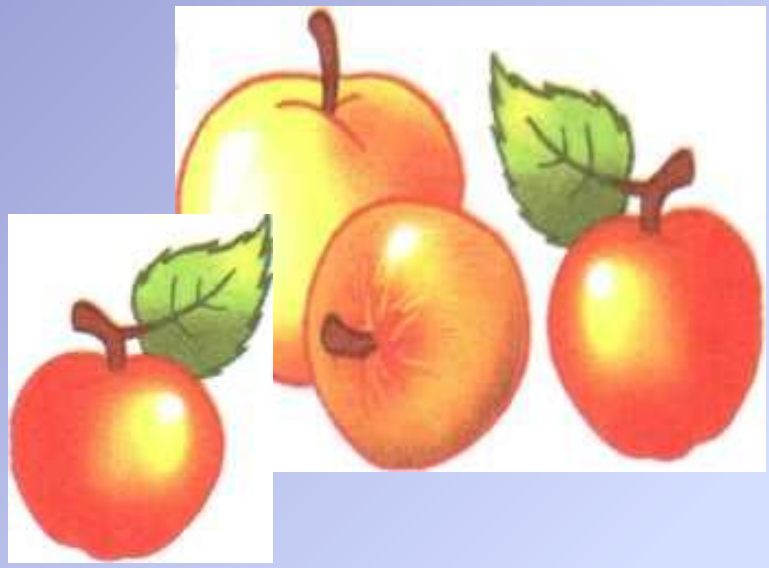

+

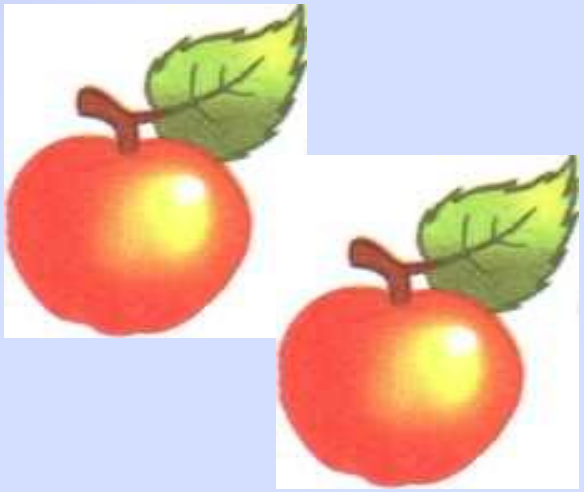

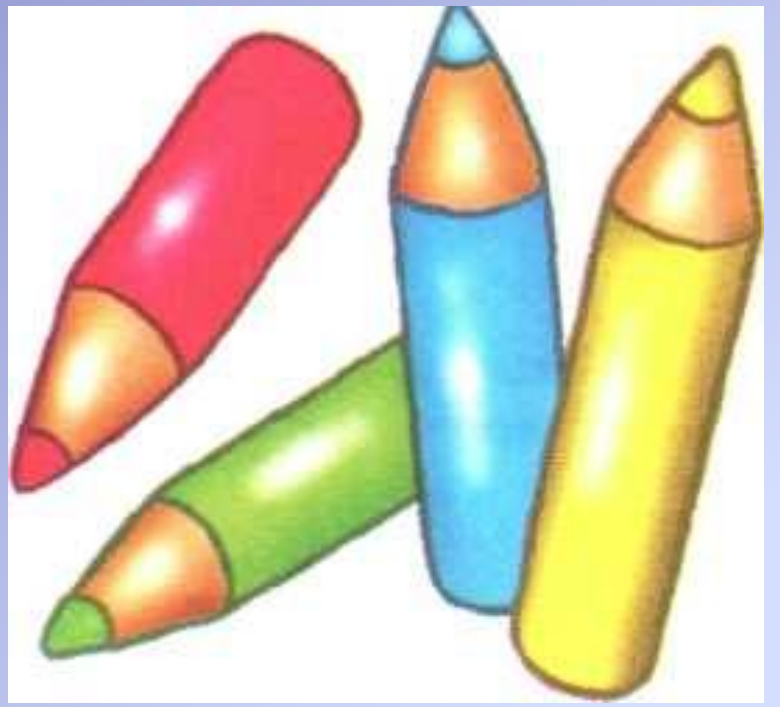

–

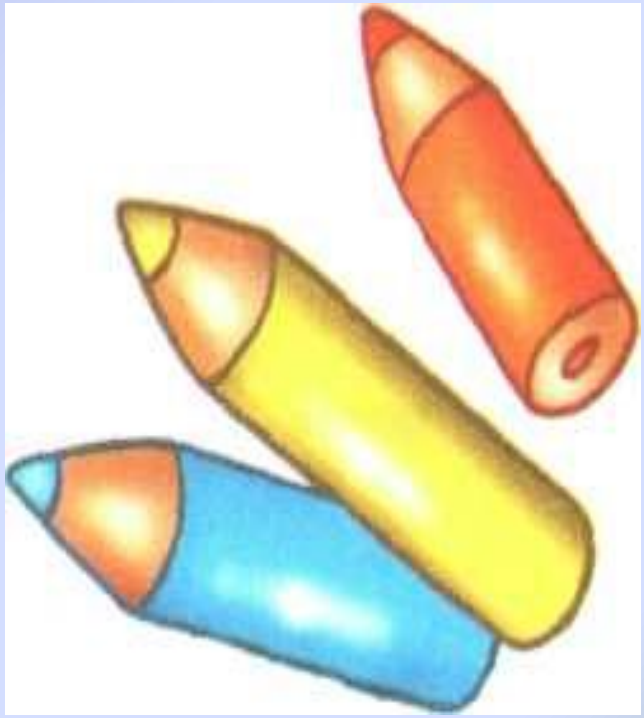

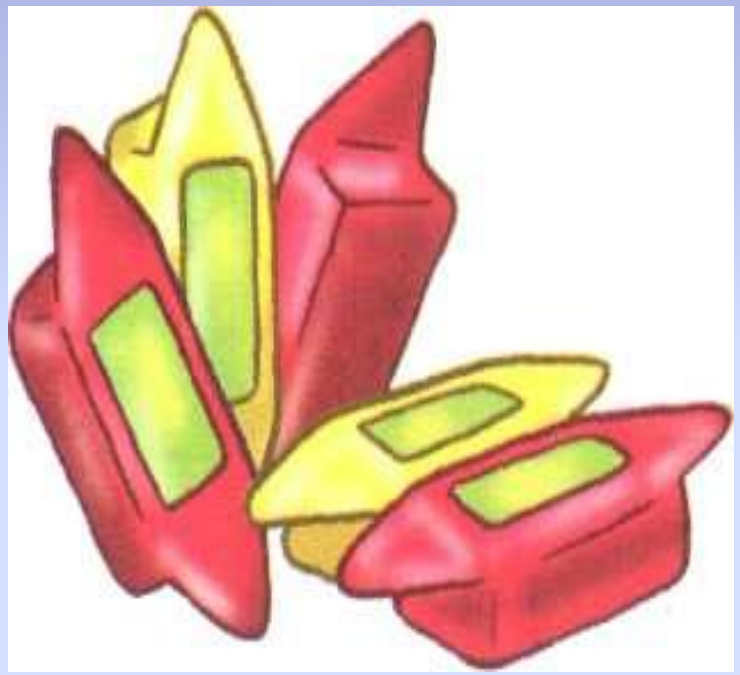

+

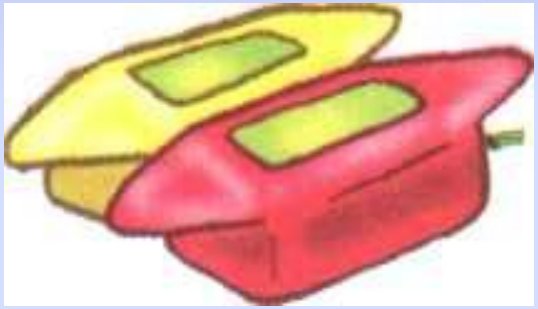

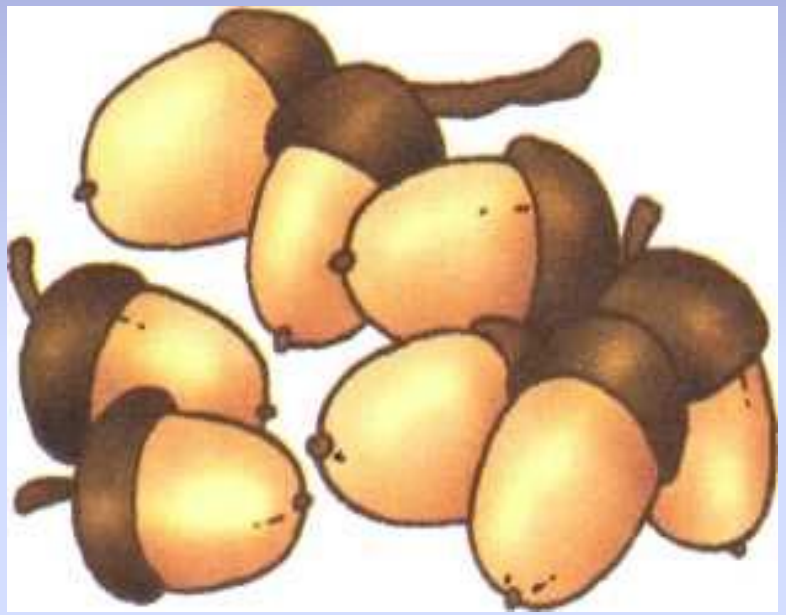

–

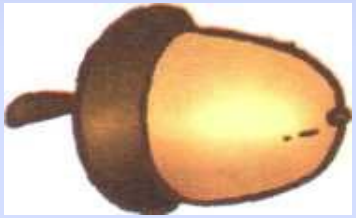

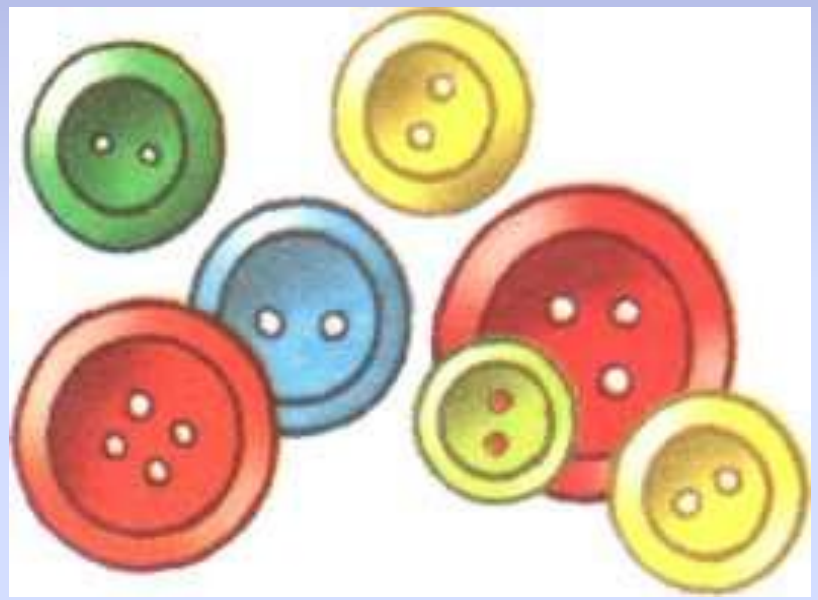

–

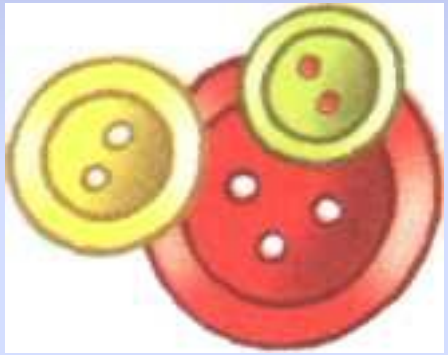

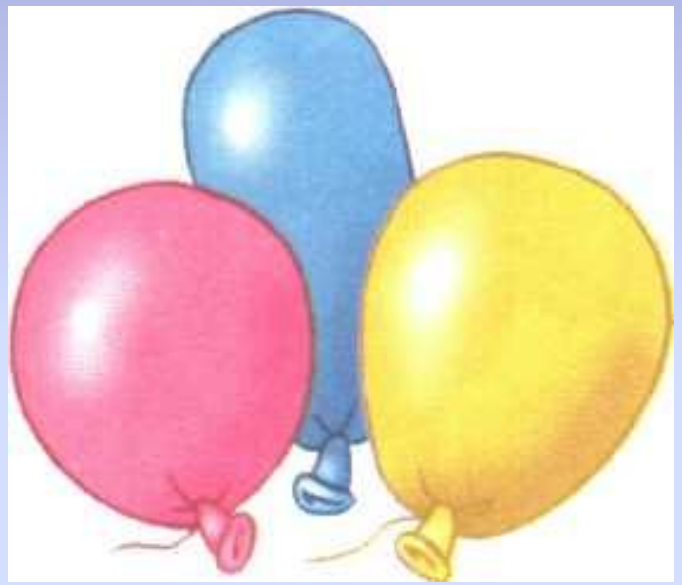

–

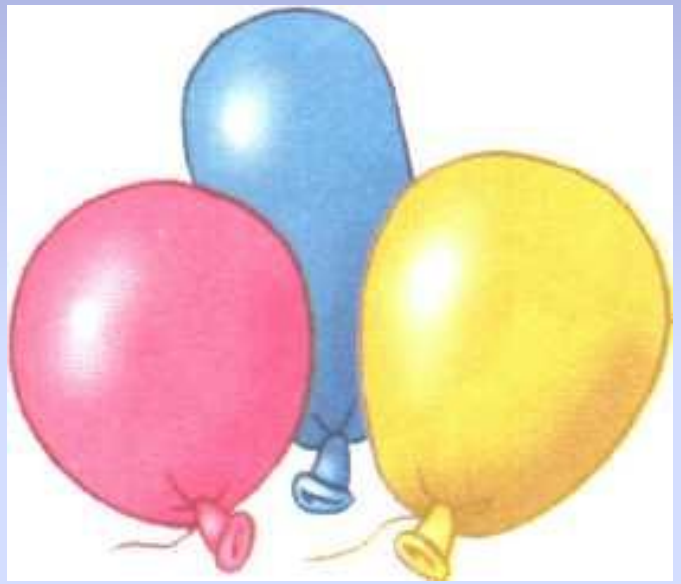

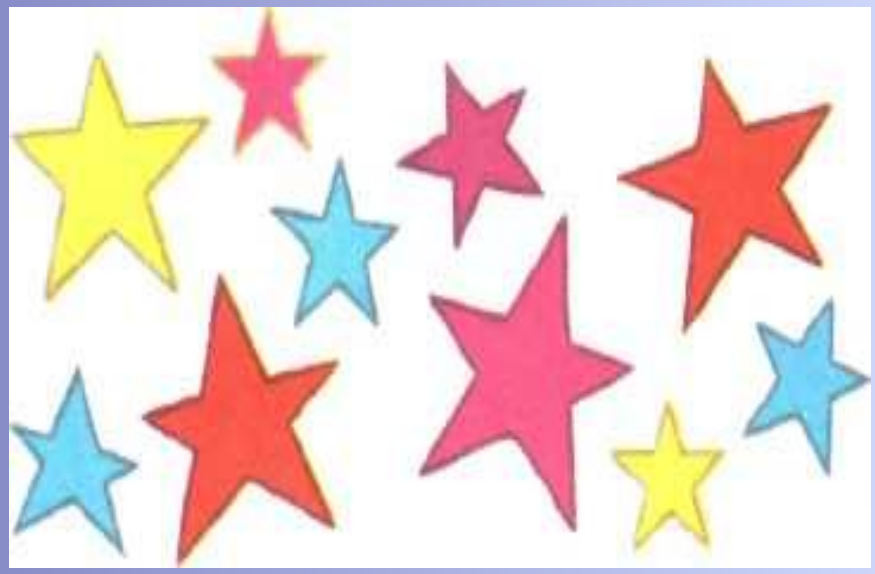

+

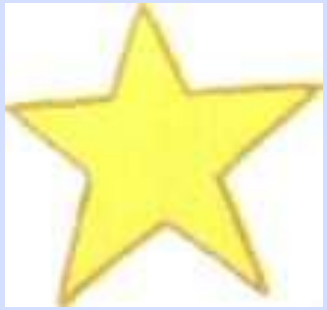

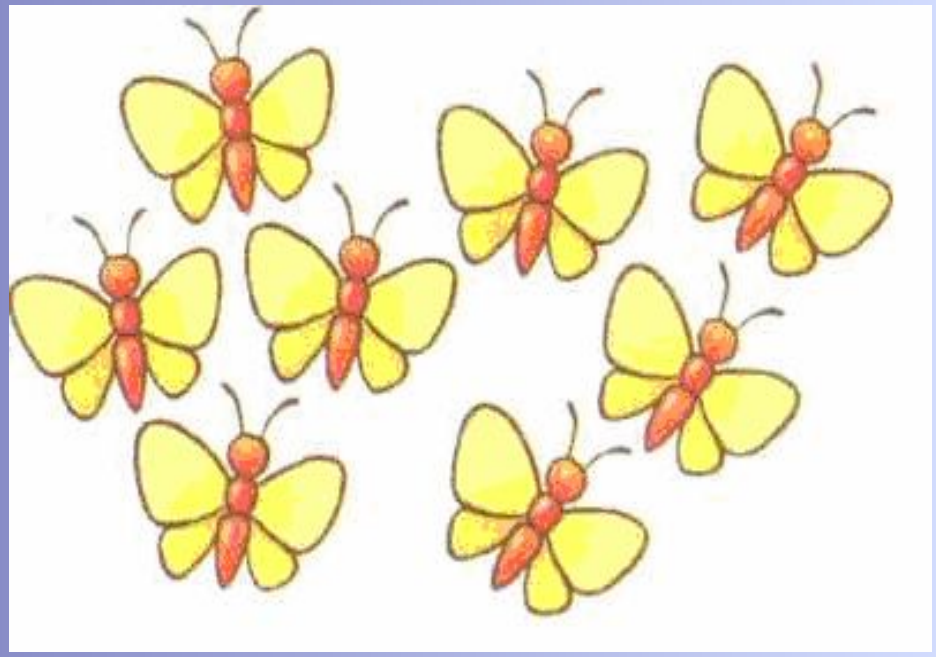

+

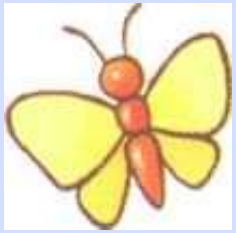

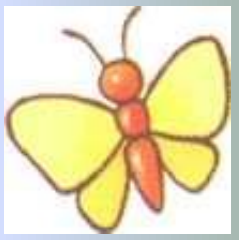

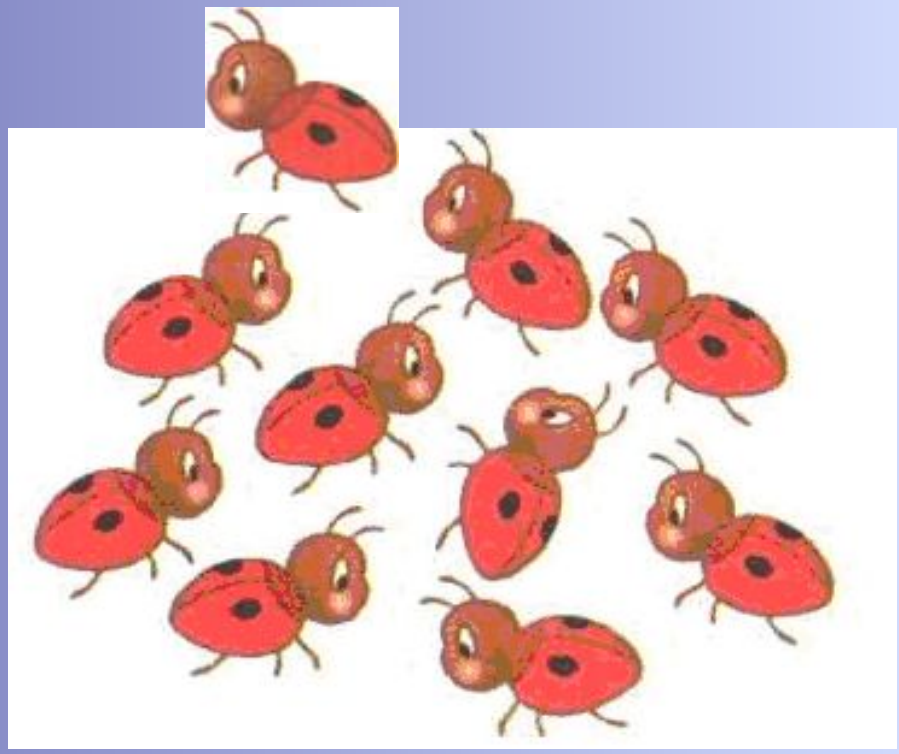

–

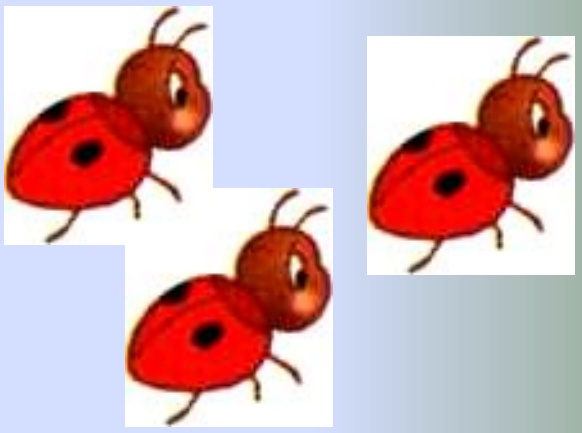

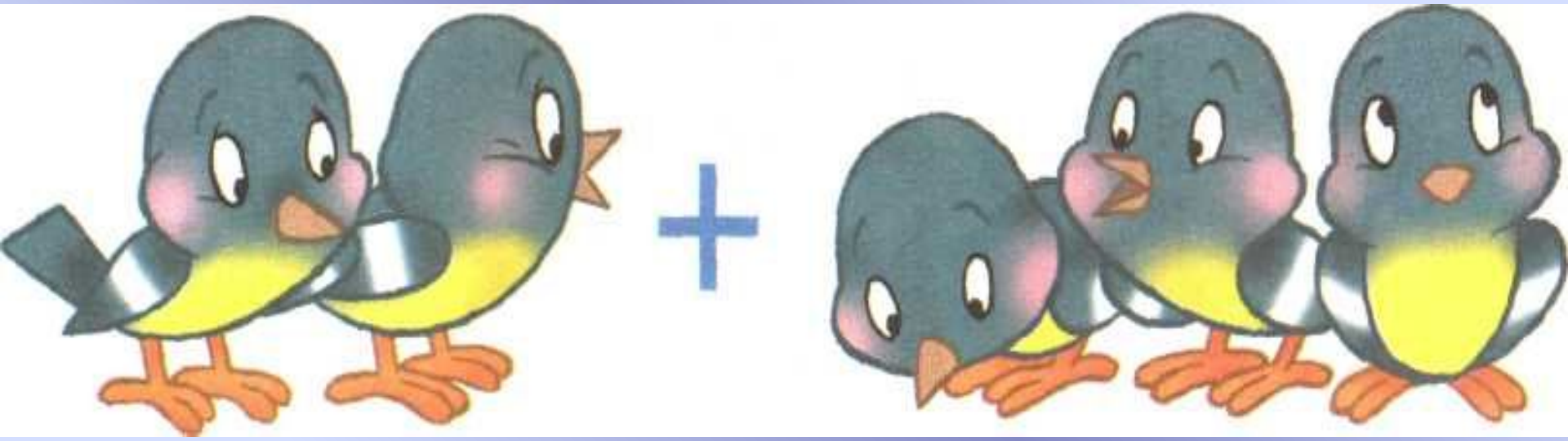

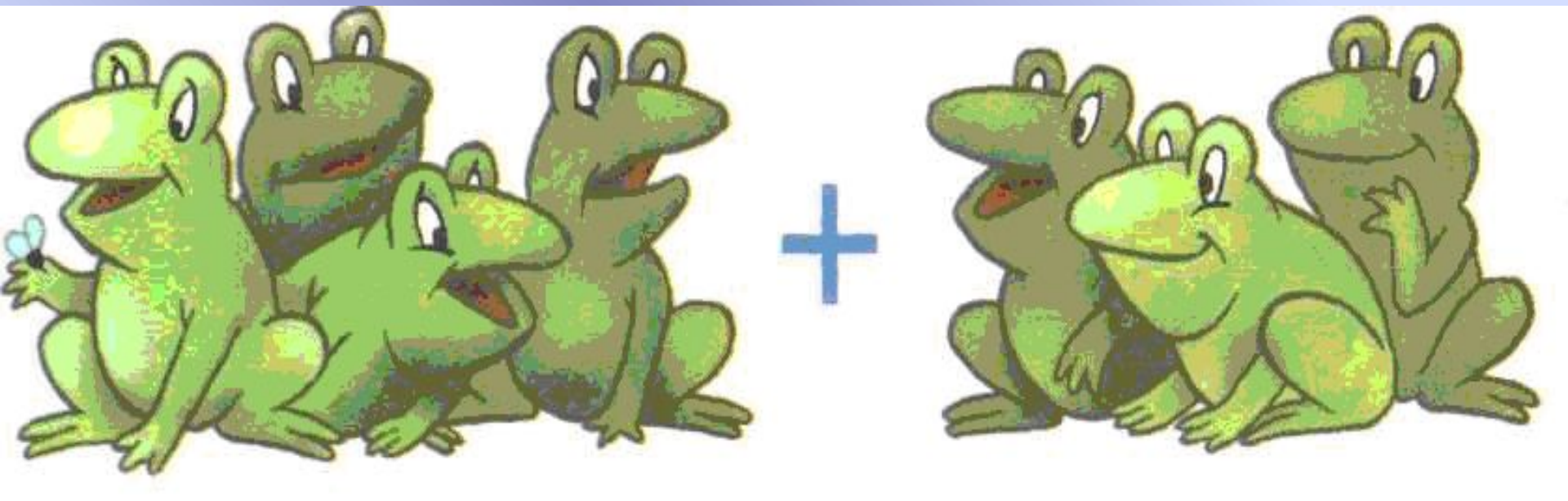

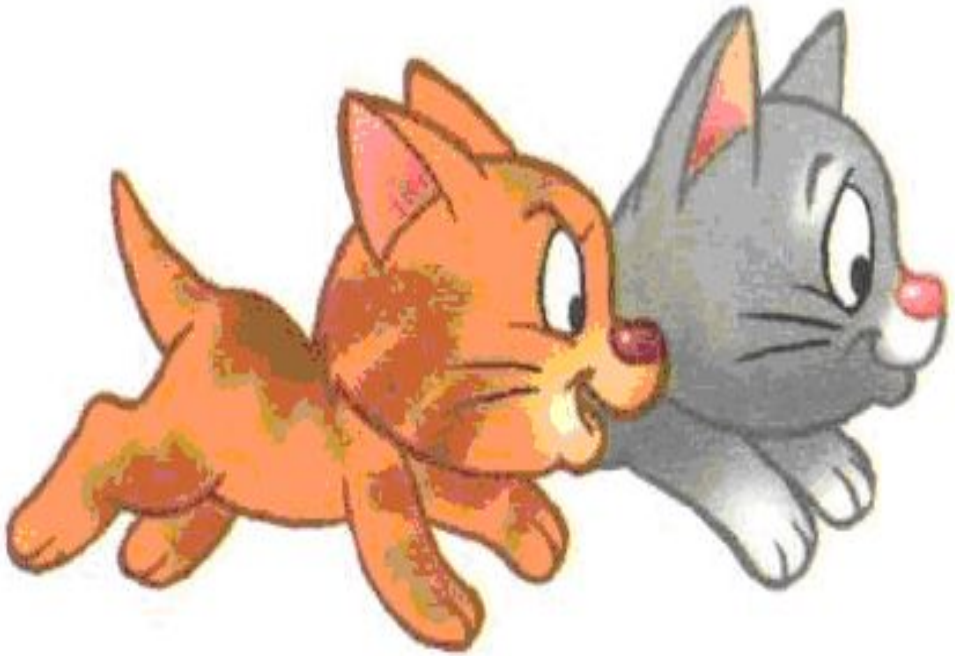

+

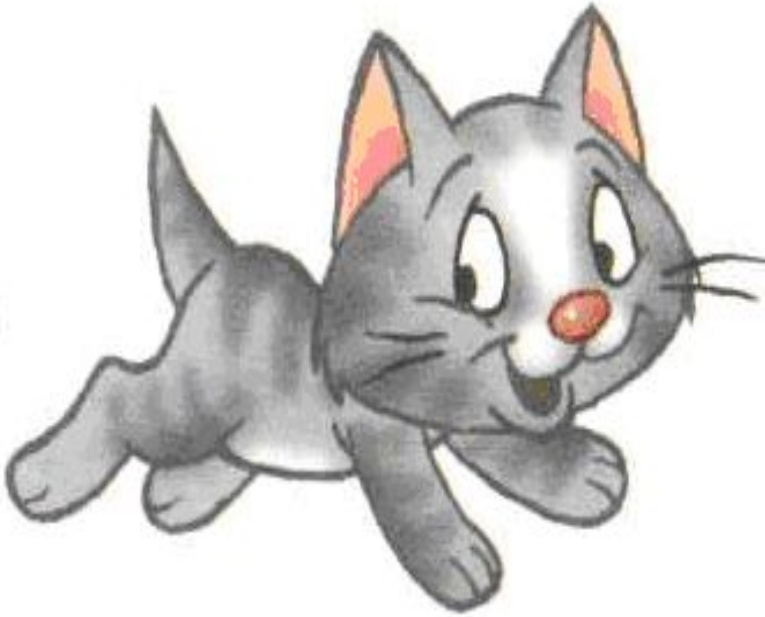

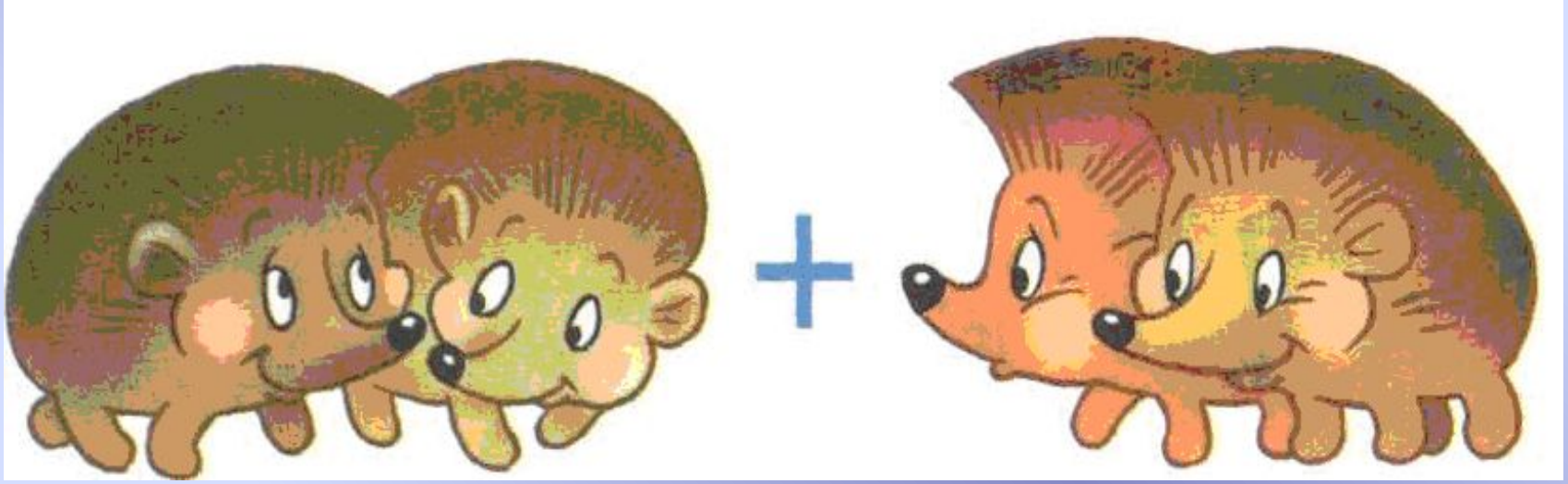

КТО ЕСТЬ КТО?

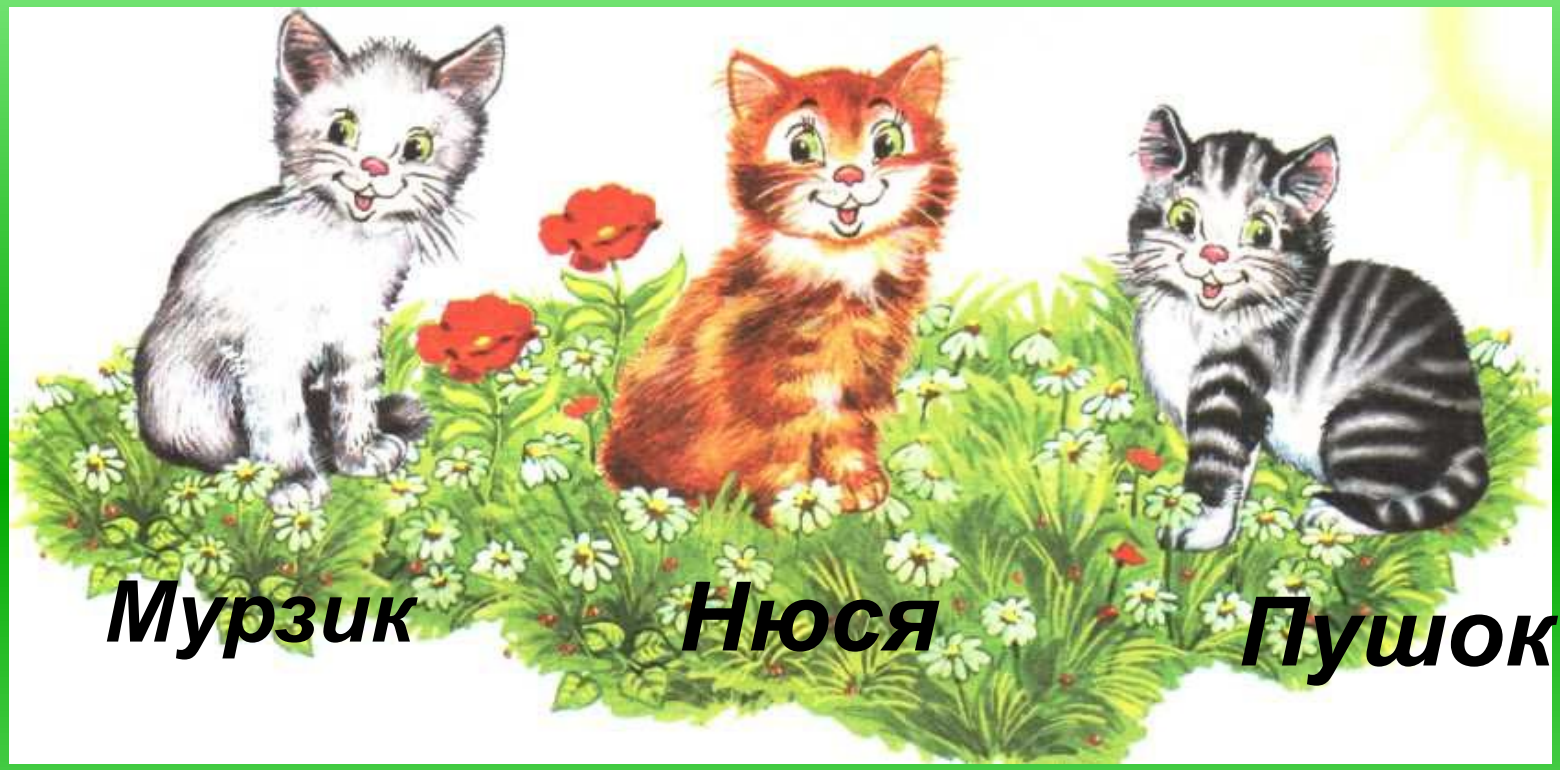

Это Нюся, Пушок и Мурзик.
Нюся и Мурзик не полосатые.
Справа от Нюси сидит Пушок.

КТО ЕСТЬ КТО?

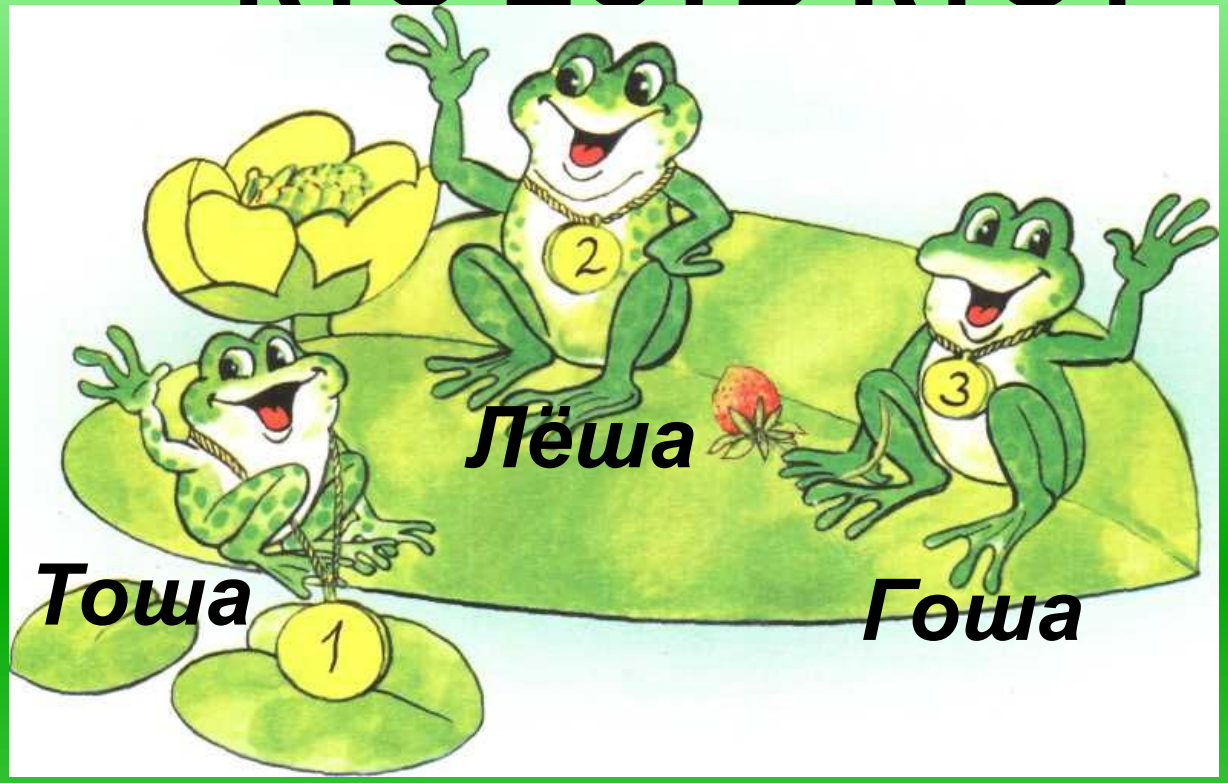

Лягушата Гоша, Тоша и Лёша –
победители соревнований.
Гоша очень любит землянику.
Любитель земляники проиграл Лёше.
А Тоша прыгнул лучше, чем Лёша.

КТО ЕСТЬ КТО?

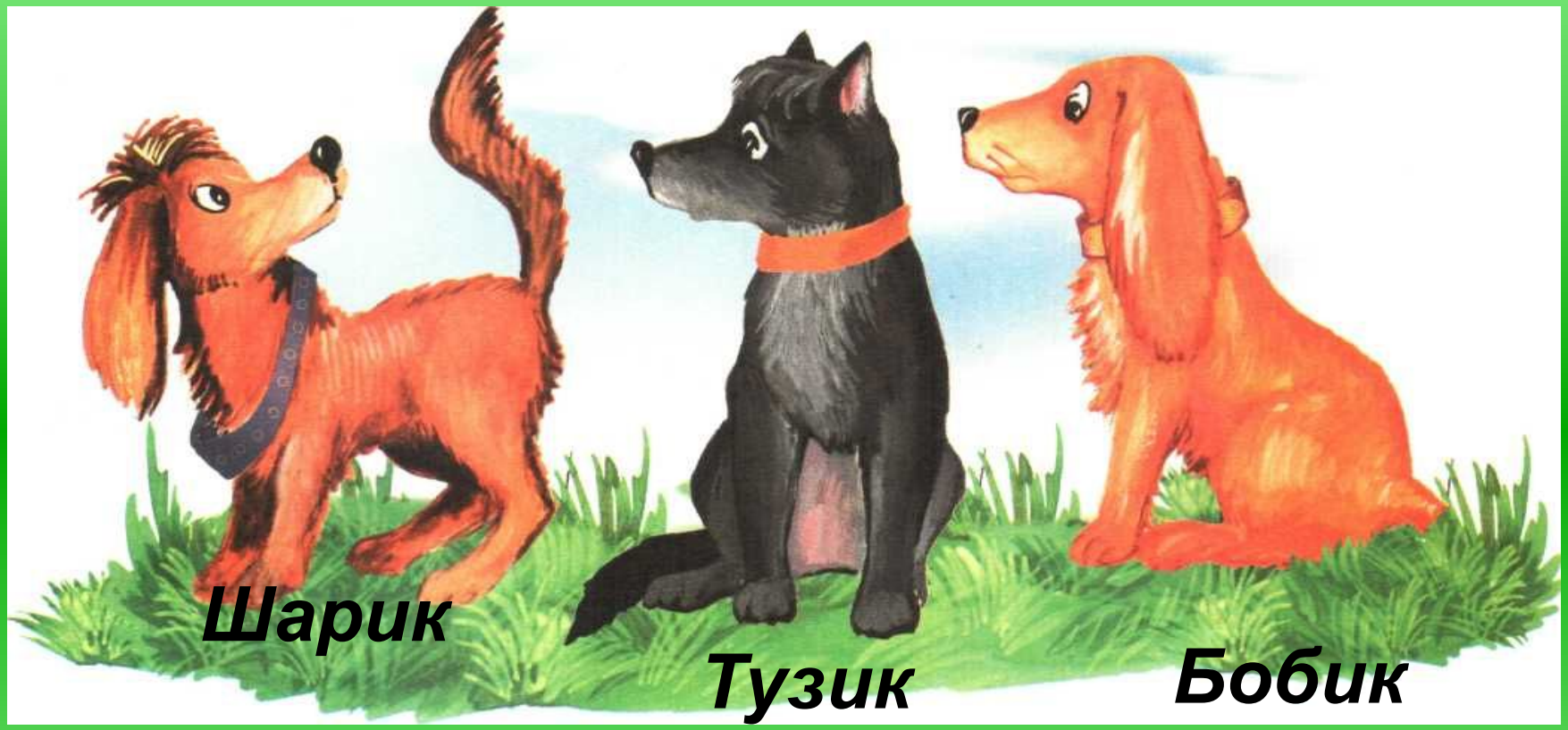

Трёх щенков назвали Бобик, Шарик и Тузик.
У Бобика длинные уши. У Шарика длинный хвост.
А Тузик сидит в середине.

КТО ЕСТЬ КТО?

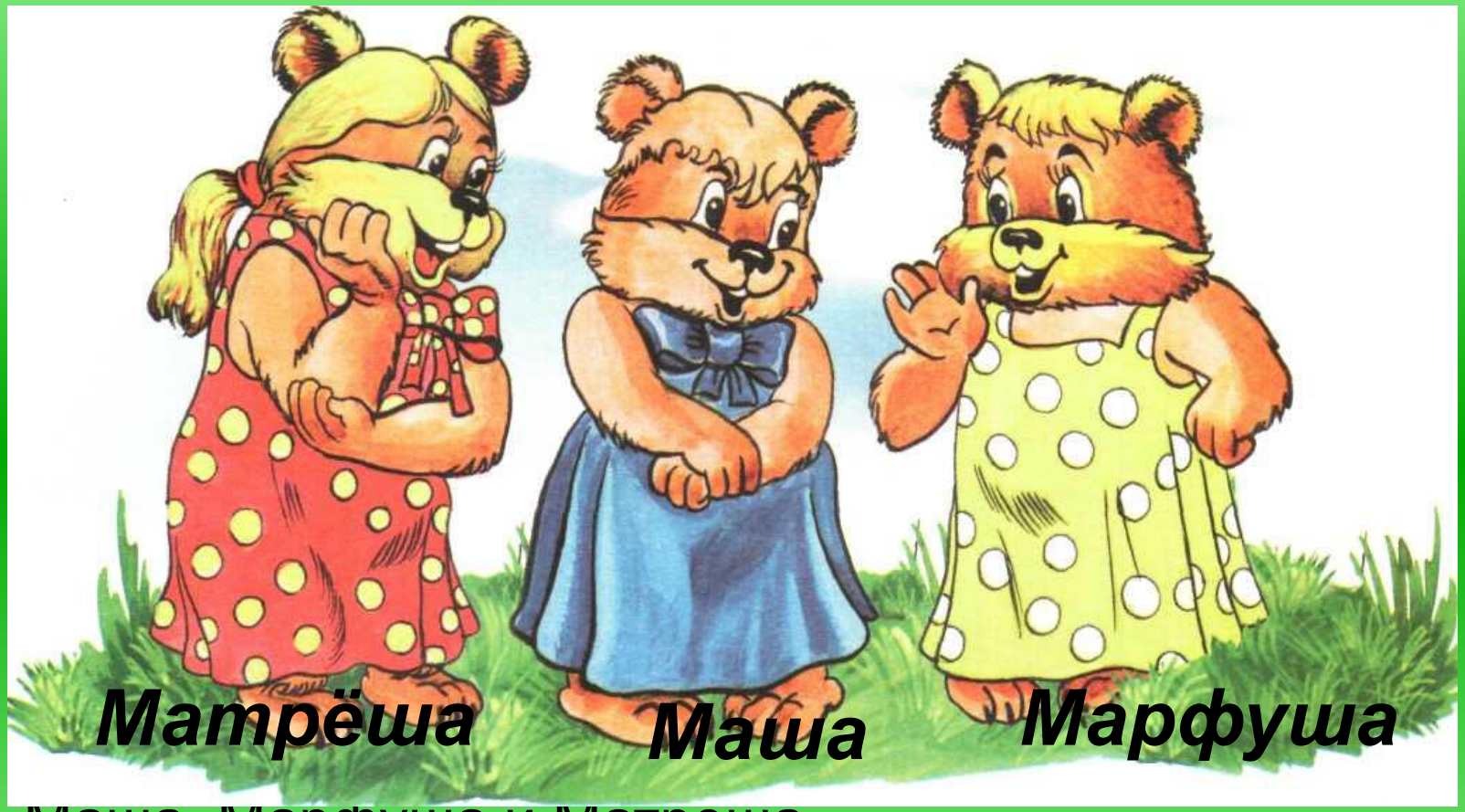

Это Маша, Марфуша и Матреша.
Маша с бантиком.
У Матрёши платье в горошек.
А слева от Марфуши стоит Маша.

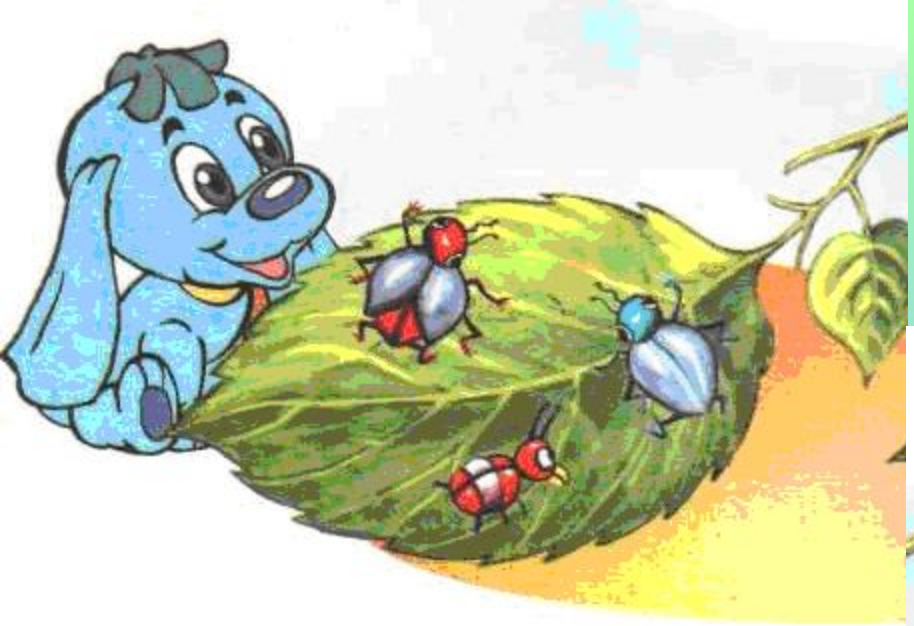

Сколько букашек на листе?

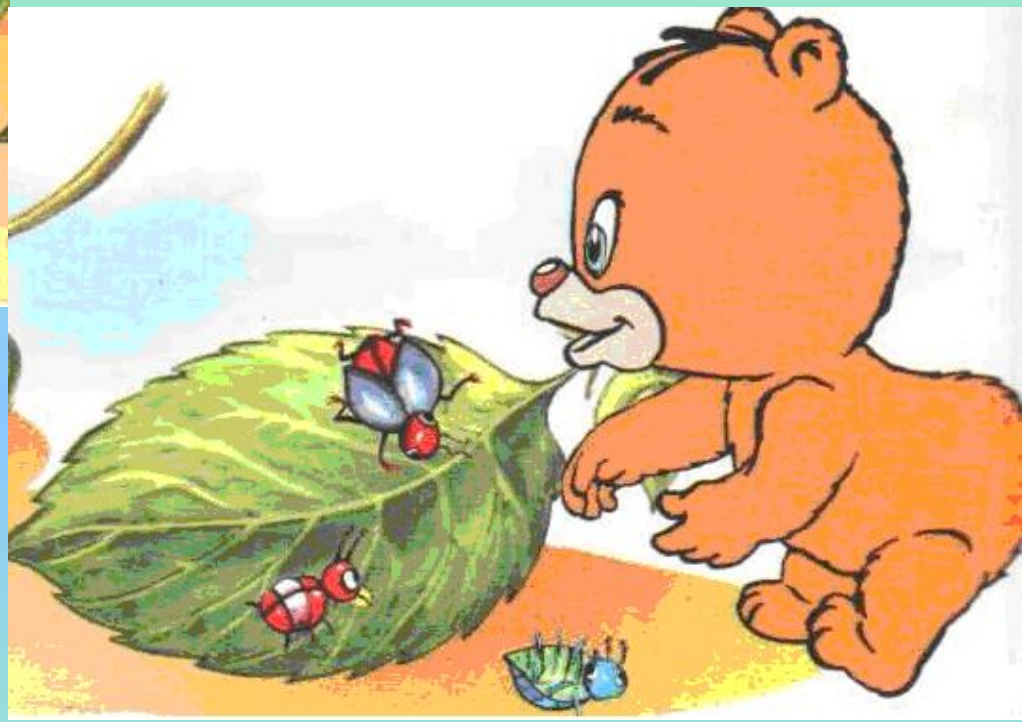

Что произошло?

Сколько осталось?

Решение: 3 – 1 = 2

Ответ: осталось 2 букашки.

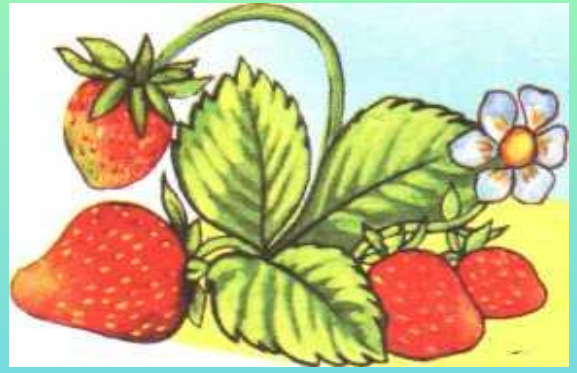

Сколько земляничек?

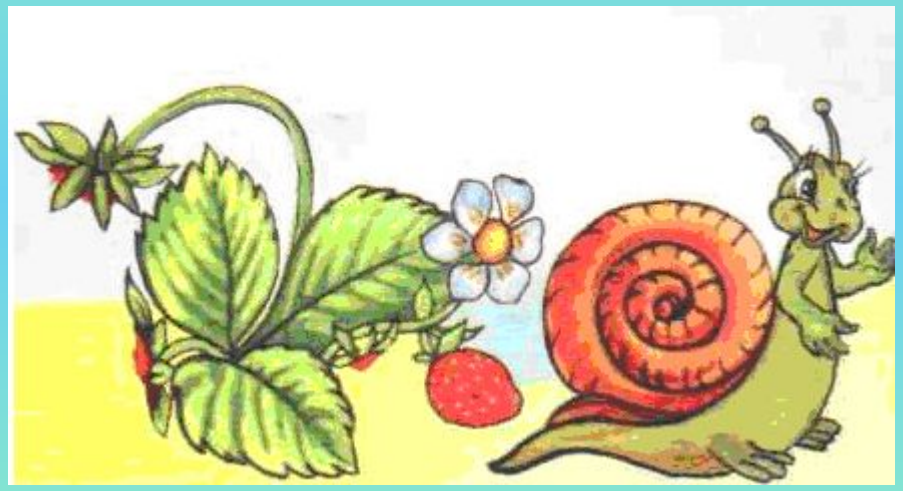

Сколько ягод съела улитка?

Сколько осталось?

Решение: 4 – 3 = 1

Ответ: осталась 1 ягодка.

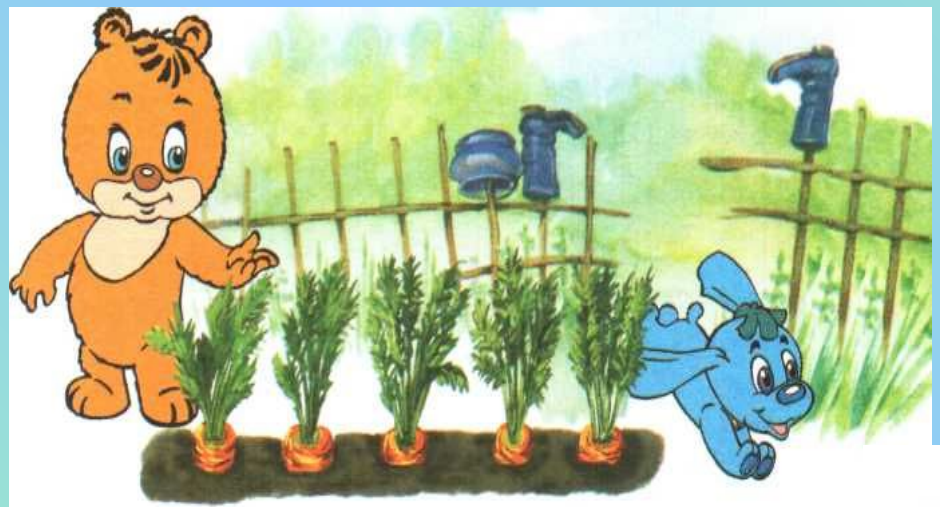

Сколько морковок?

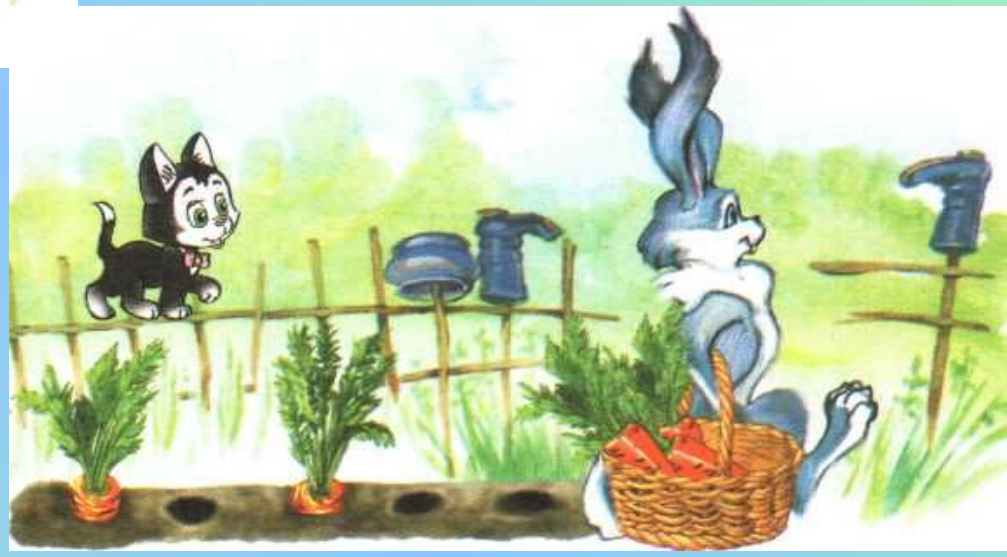

Что произошло ?

Сколько осталось?

Решение: 5 – 3 = 2

Ответ: осталось 2 морковки.

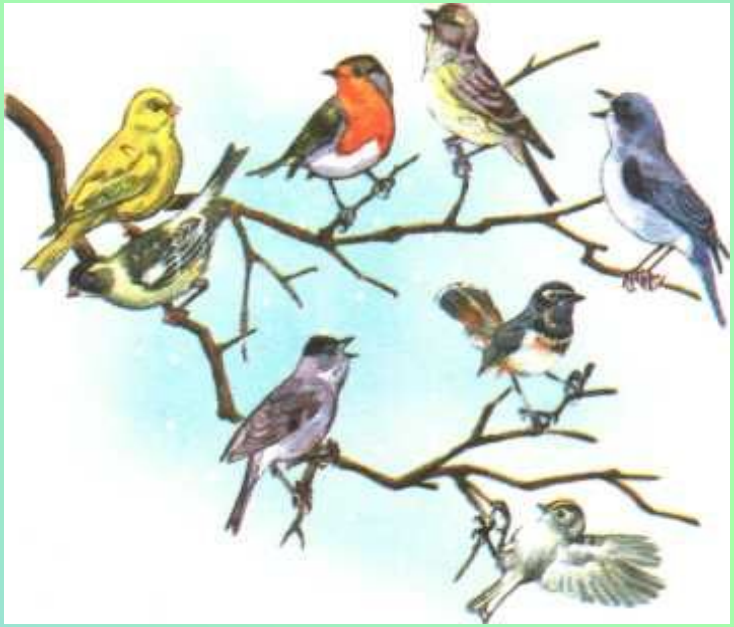

Сколько птичек ?

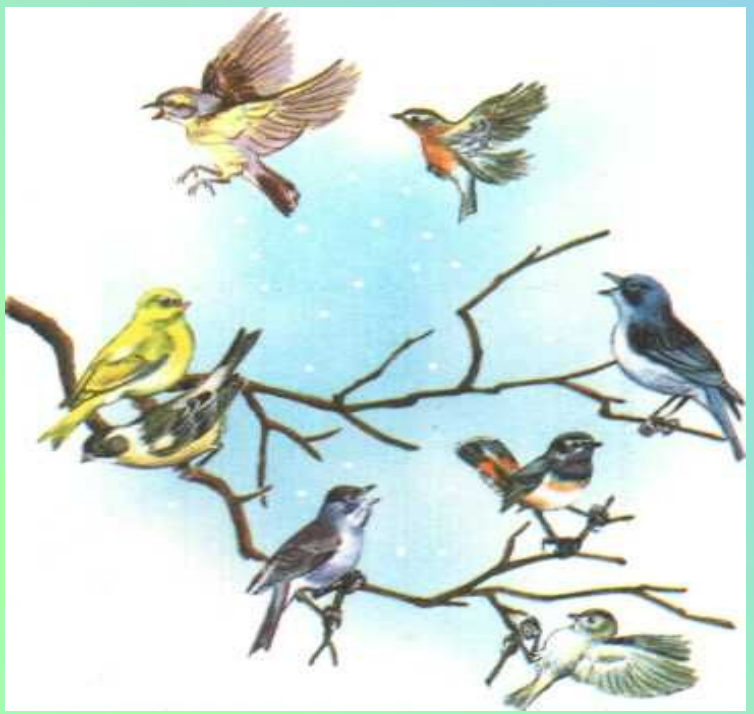

Что произошло?

Сколько осталось?

Решение: 8 – 2 = 6

Ответ: осталось 6 птичек.

На сколько?

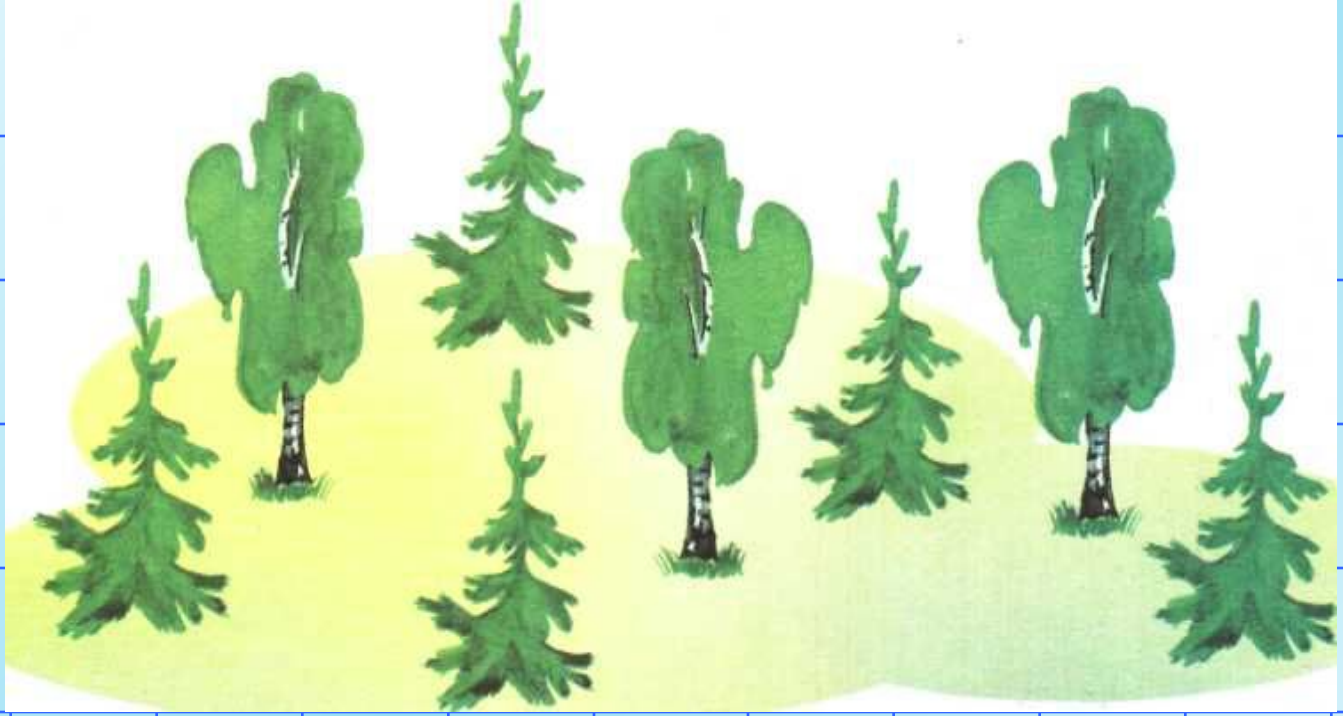

- Чего больше - ёлок или берёз?
- На сколько ёлок больше, чем берез?

Решение: $5 - 3 = 2$

Ответ: ёлок на 2 больше, чем берёз.

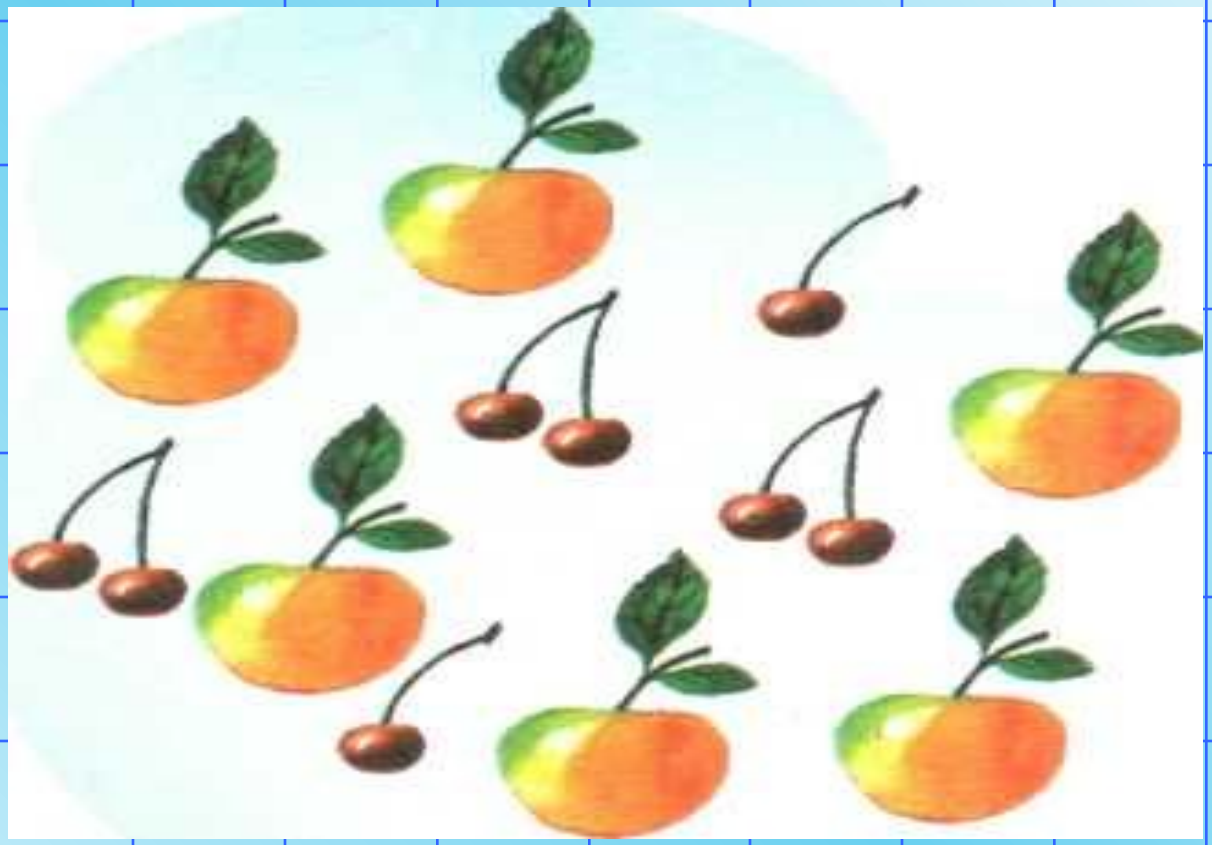

- Чего больше - яблок или вишенок?
- На сколько вишенок больше, чем яблок?

Решение: $8 - 6 = 2$

Ответ: вишенок на 2 больше, чем яблок.

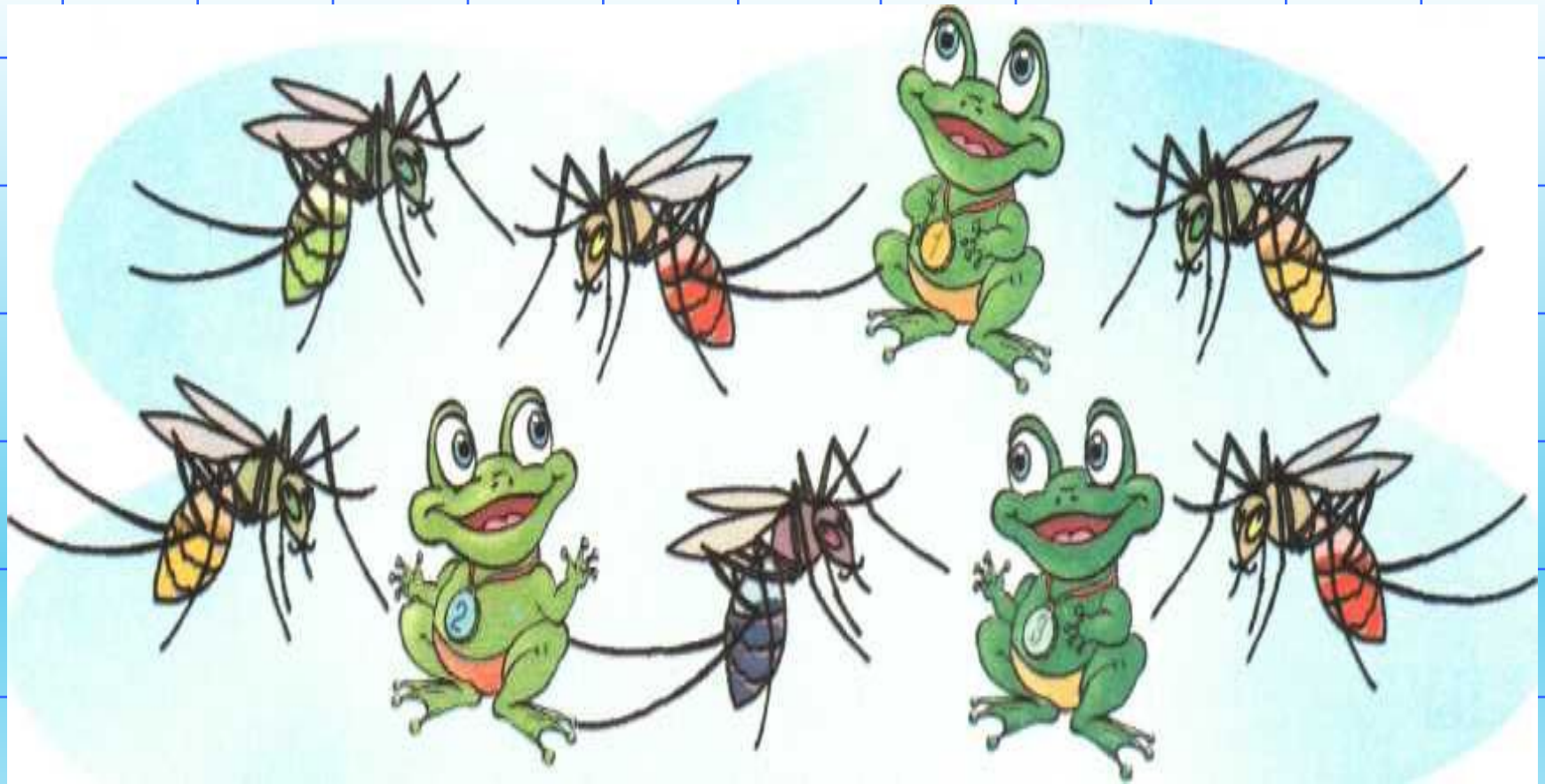

- Кого больше - лягушек или комаров?
- На сколько лягушек больше, чем комаров?

Решение: $6 - 3 = 3$

Ответ: комаров на 3 больше, чем лягушек.

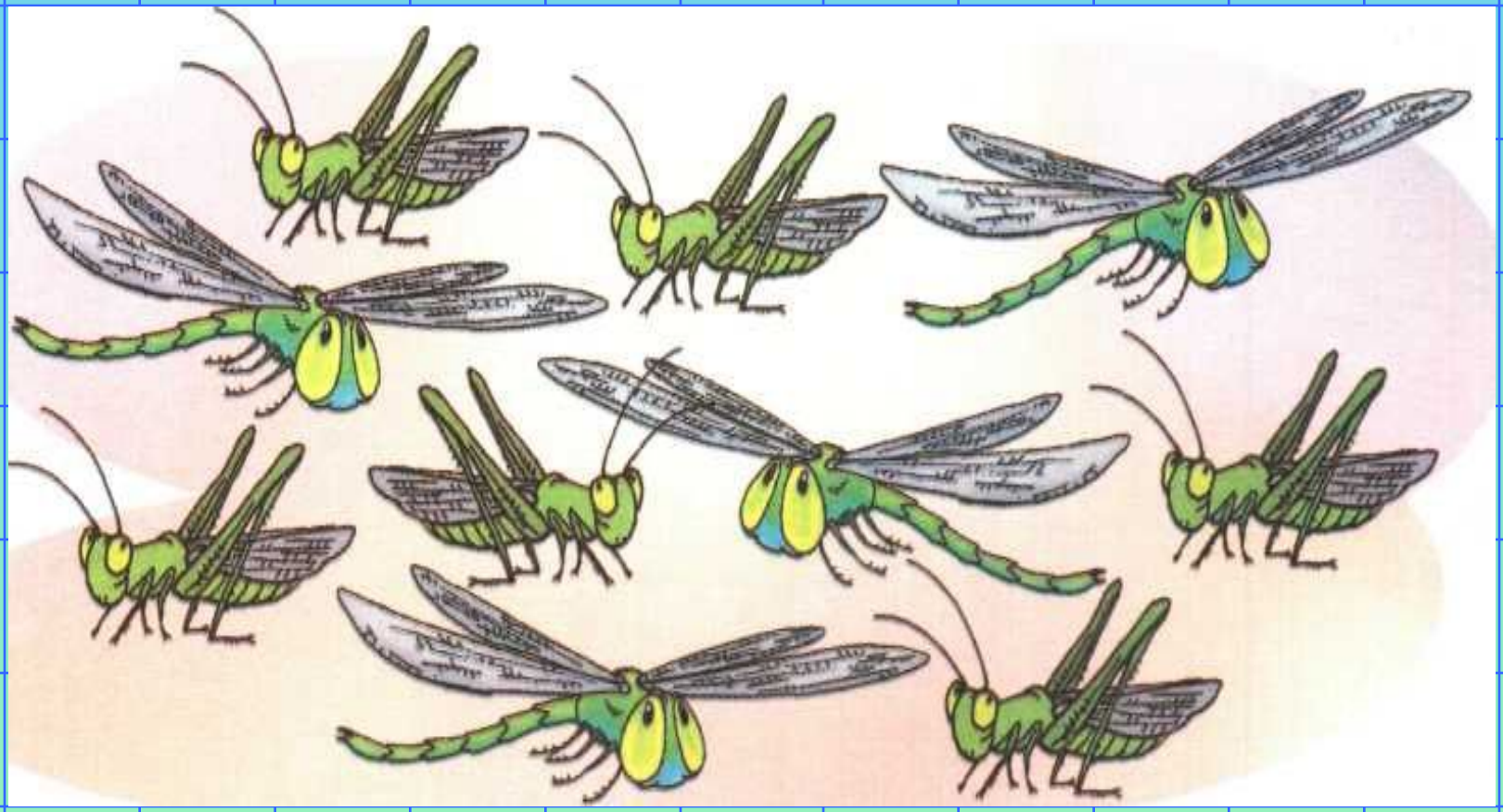

- Кого больше - кузнечиков или стрекоз?
- На сколько кузнечиков больше, чем стрекоз?

Решение: $6 - 4 = 2$

Ответ: кузнечиков на 2 больше, чем стрекоз.

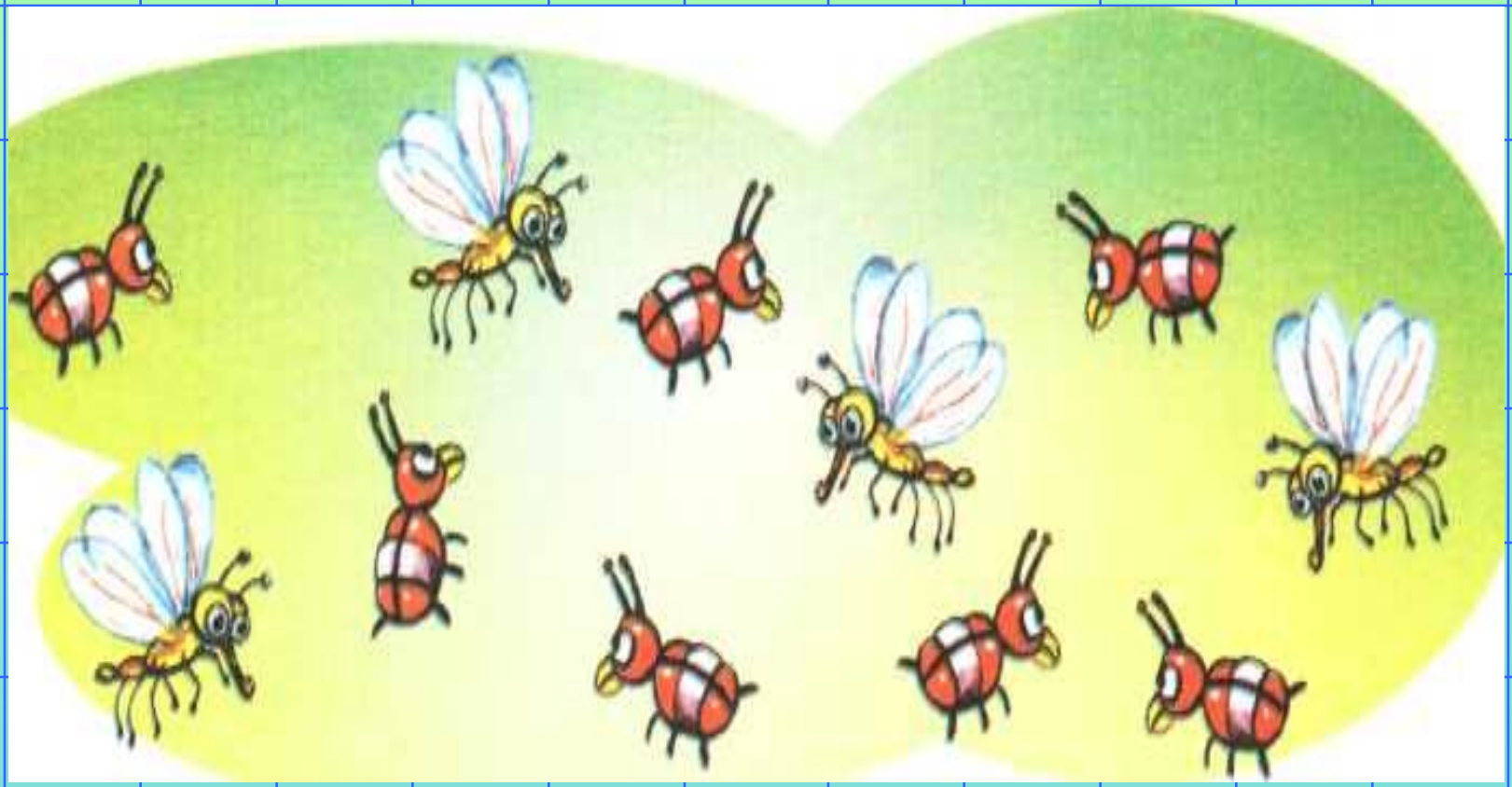

- Кого больше - бабочек или жуков?
- На сколько жуков больше, чем бабочек?

Решение: $7 - 4 = 3$

Ответ: жучков на 3 больше, чем бабочек.

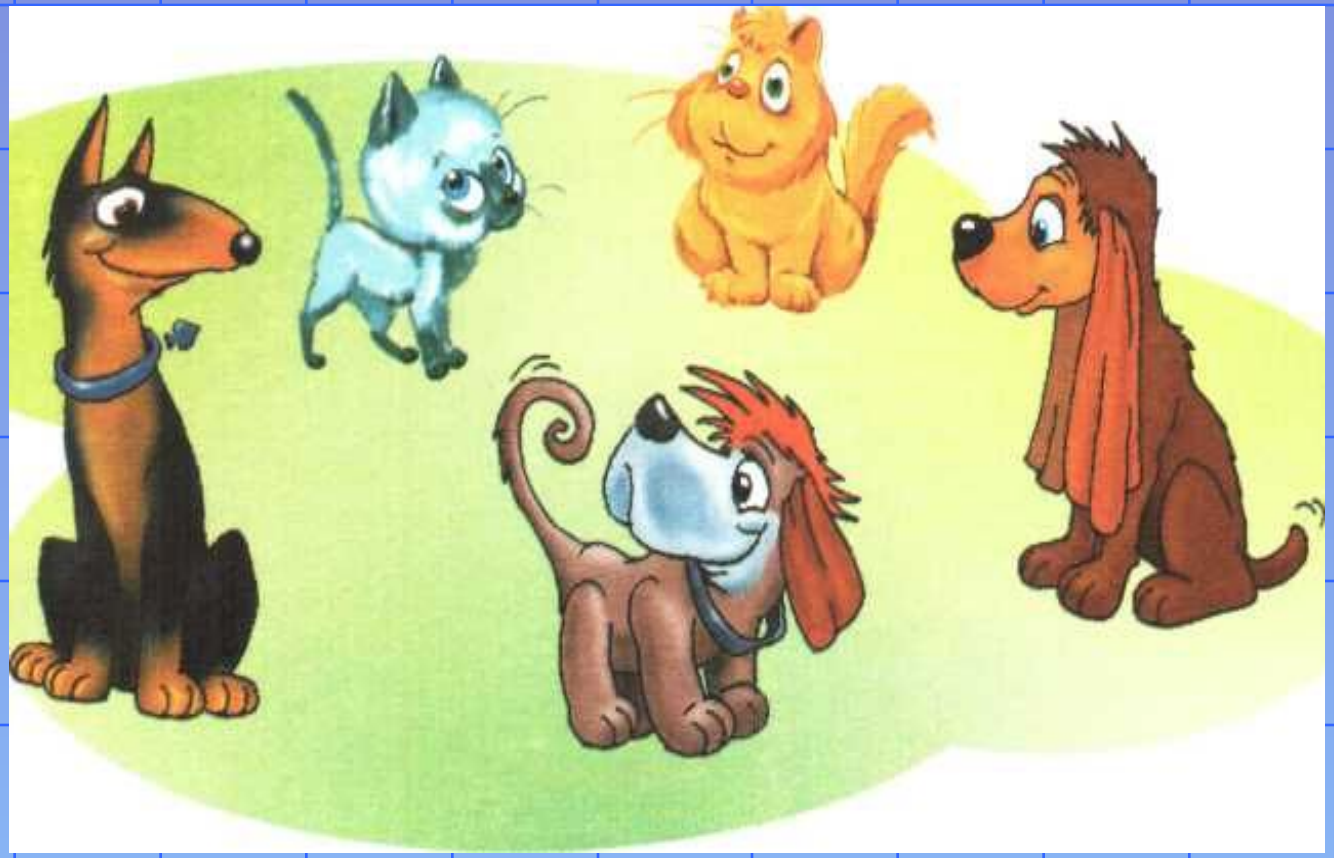

- Кого больше - котят или щенков?
- На сколько щенков больше, чем котят?

Решение: $5 - 3 = 2$

Ответ: щенков на 2 больше, чем котят.