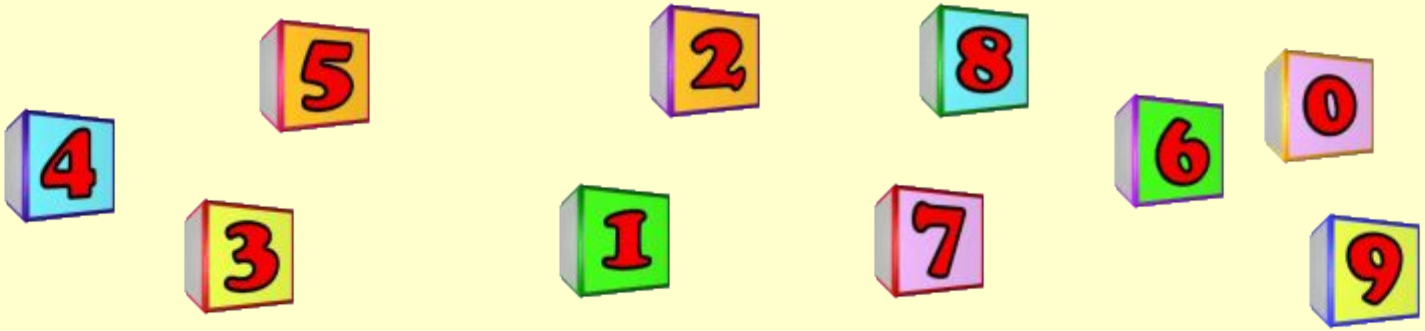

Счёт предметов. Порядковые числительные. Состав числа 3.

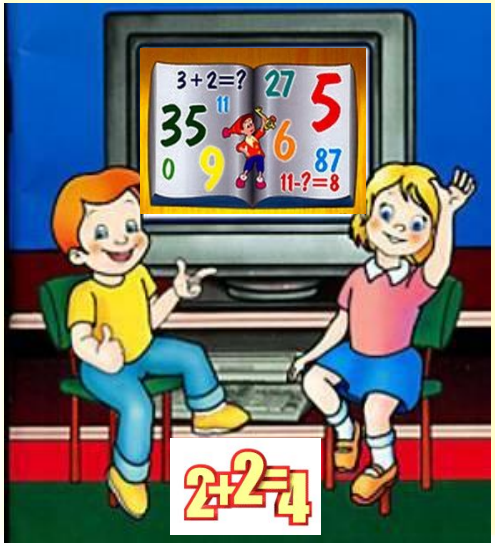

Подготовила:
Сазонова
Лариса
Александровна

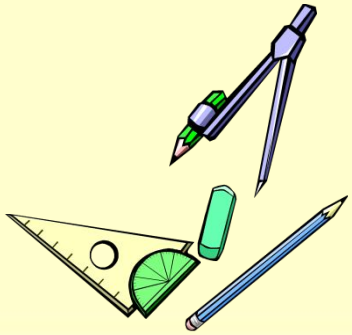

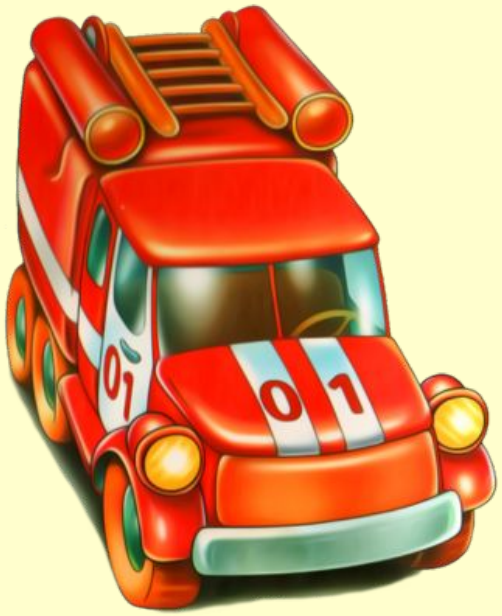

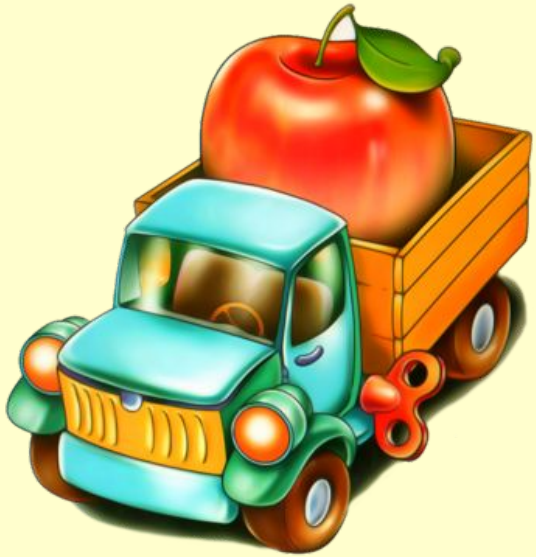

2

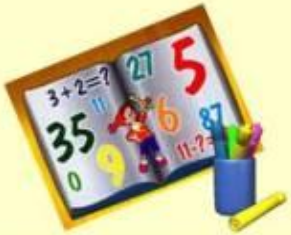

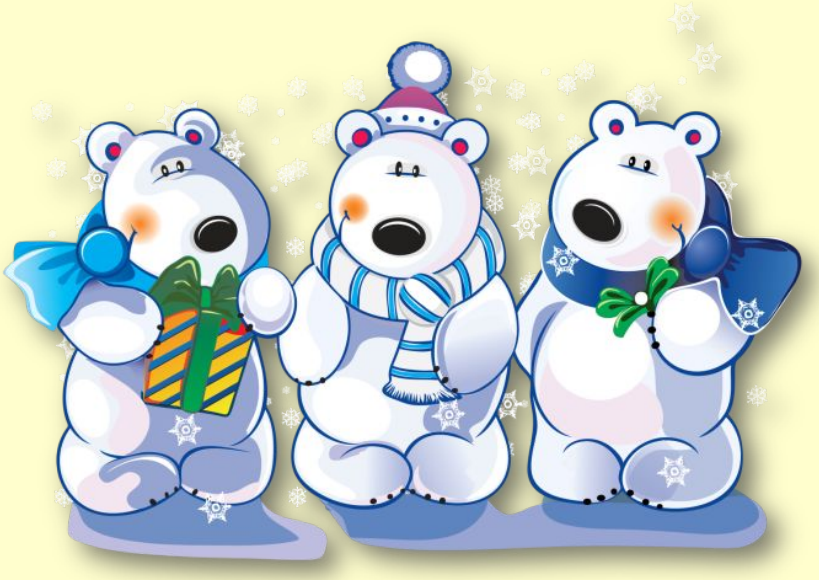

3

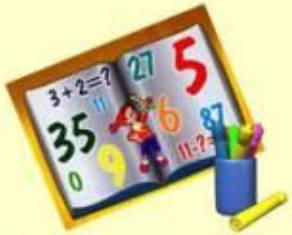

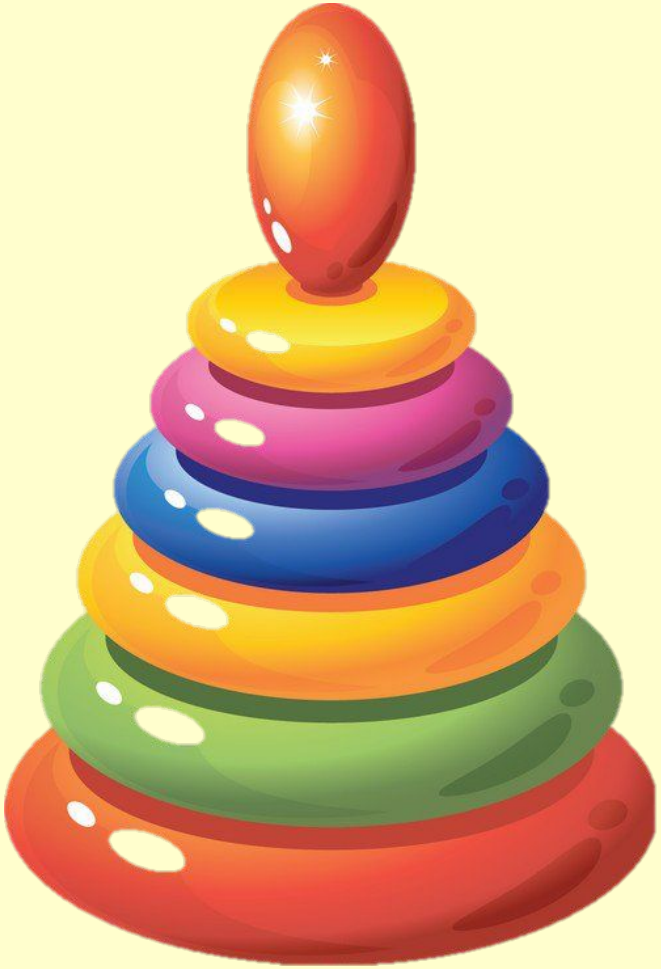

1

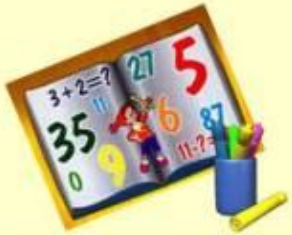

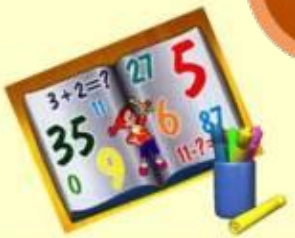

3

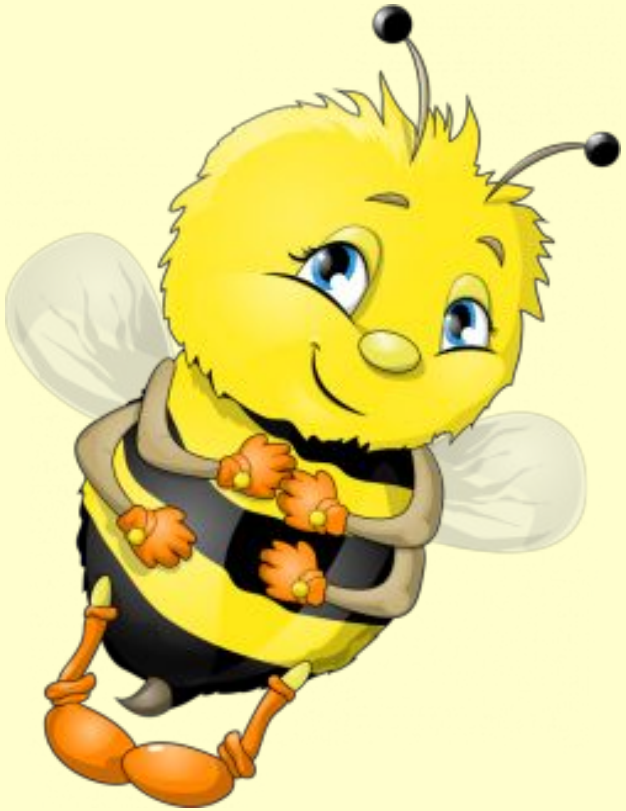

1

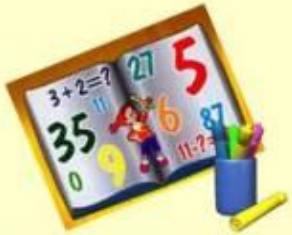

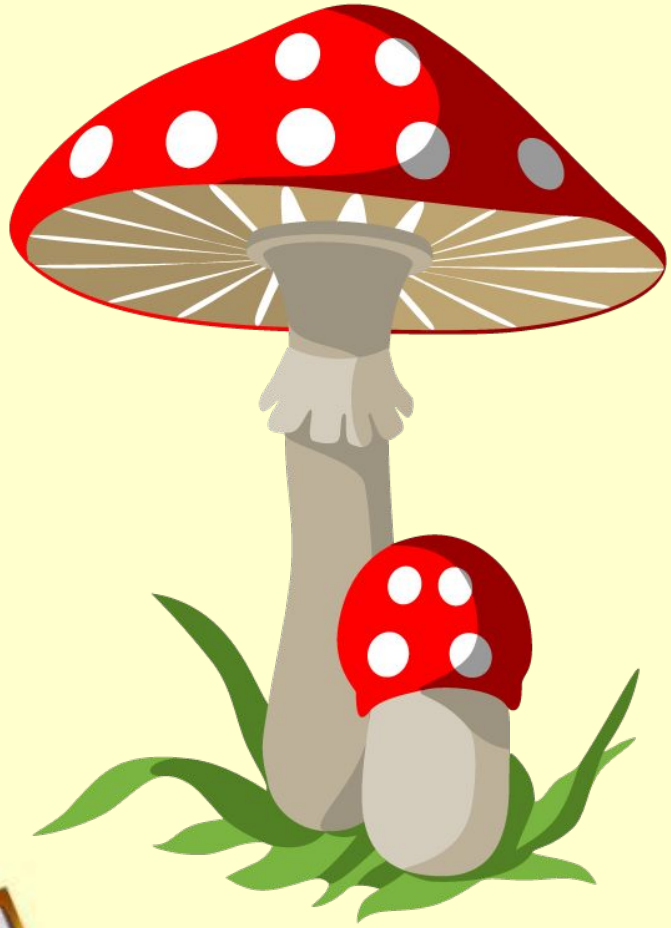

2

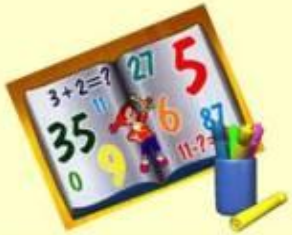

Какой по счёту (слева направо) котёнок? Петушок? Медвежонок?

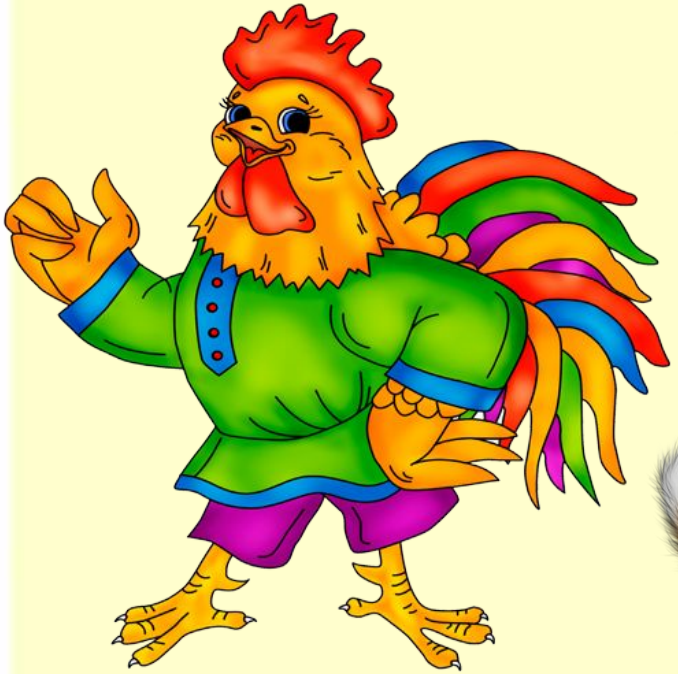

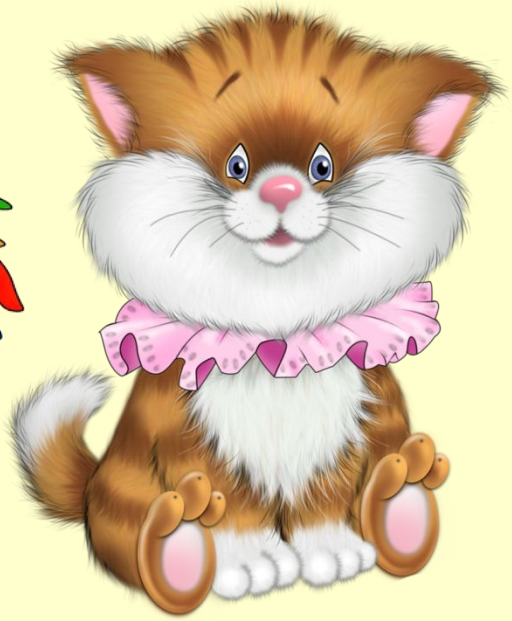

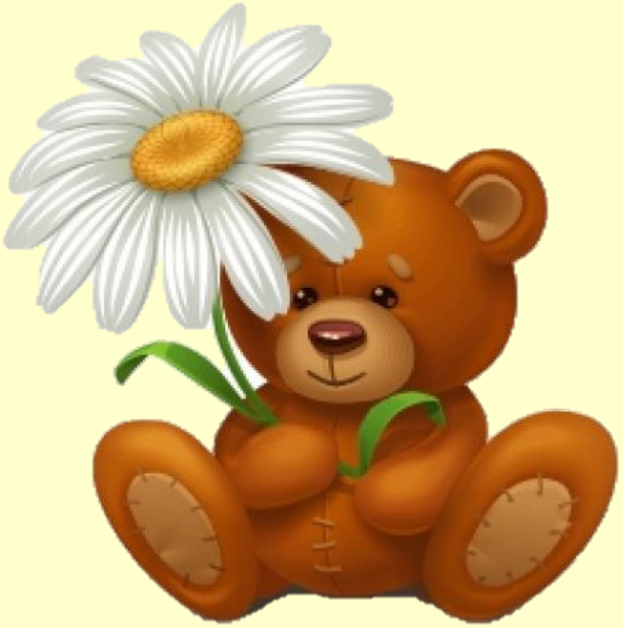

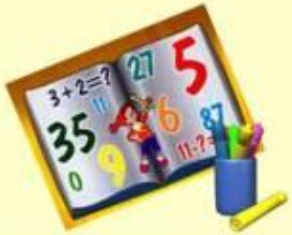

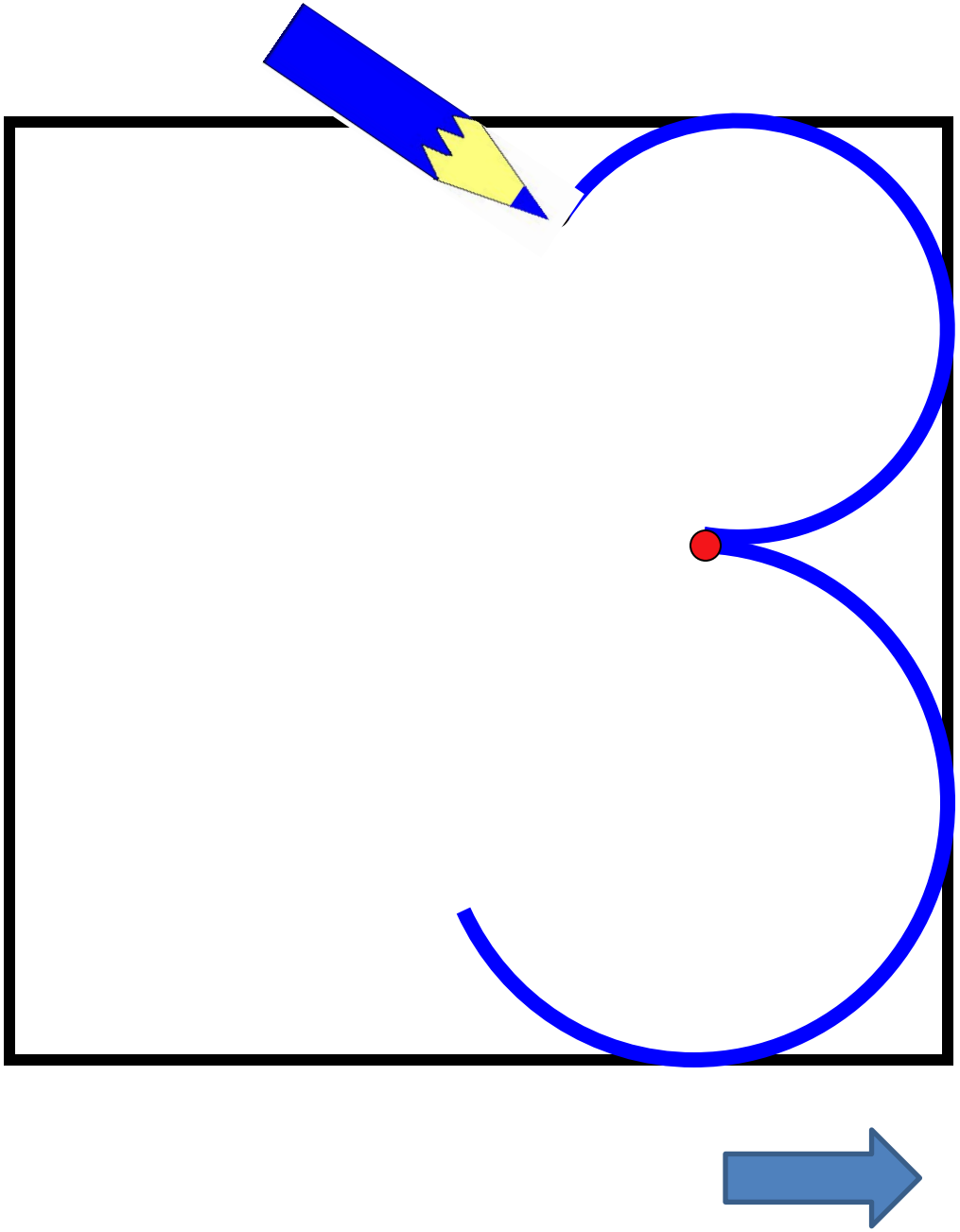

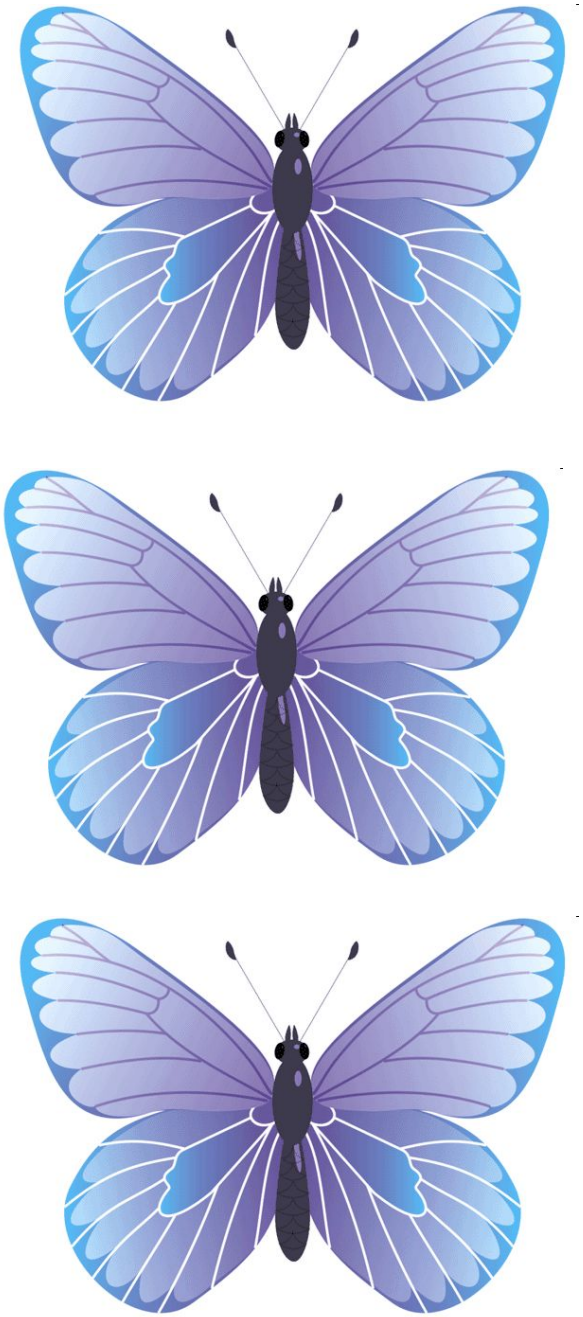

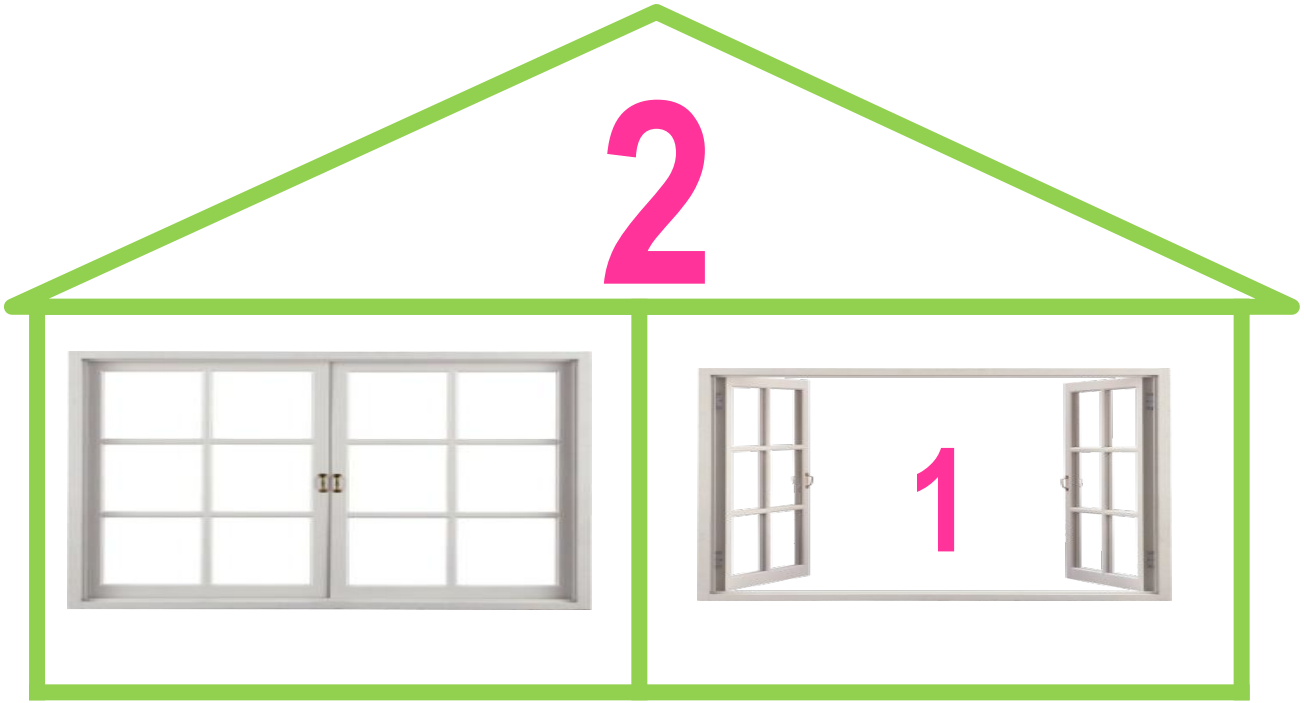
2
1

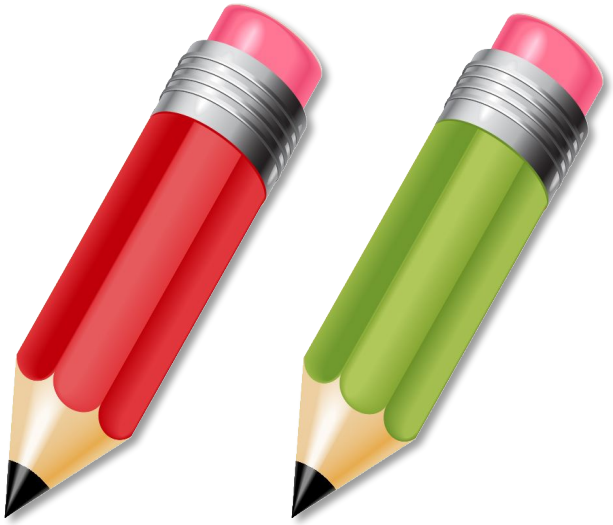

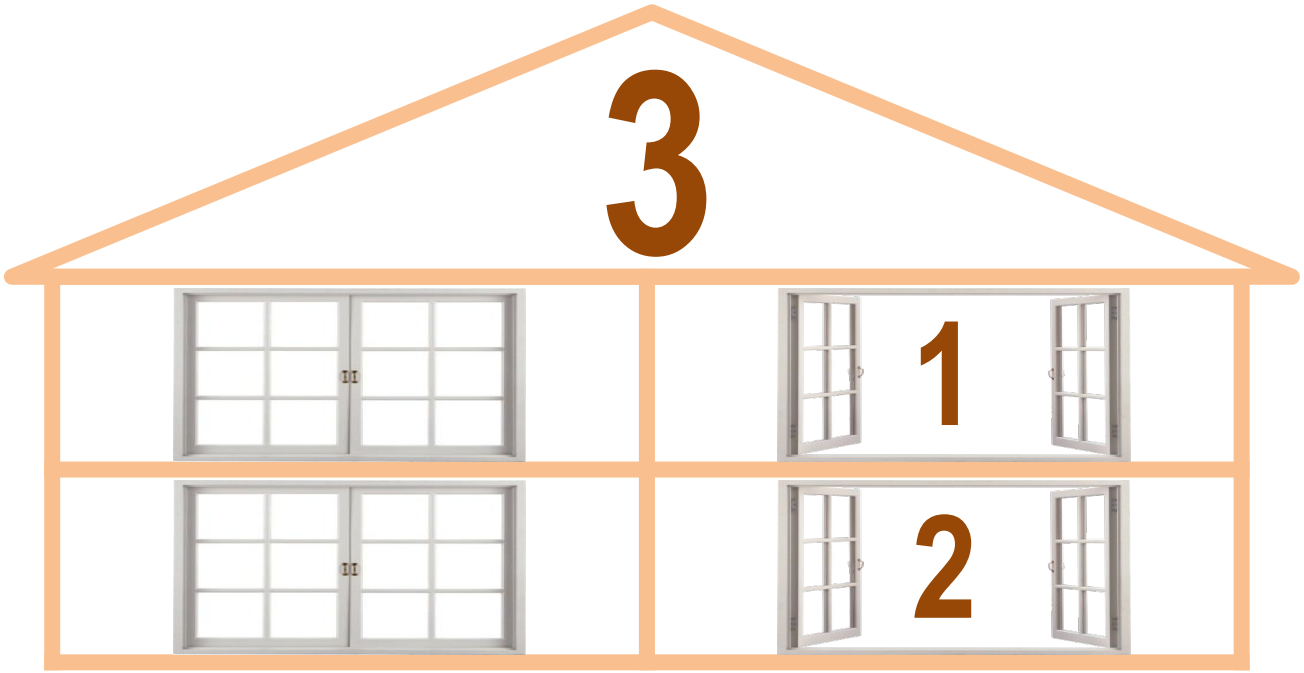
3
1
2

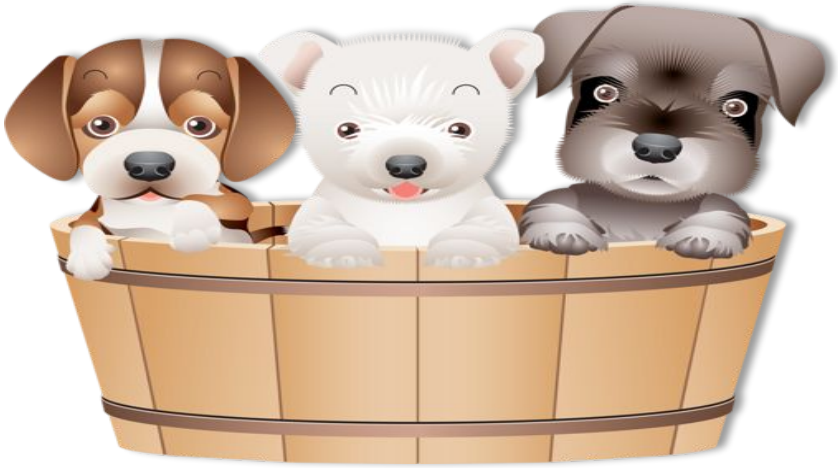

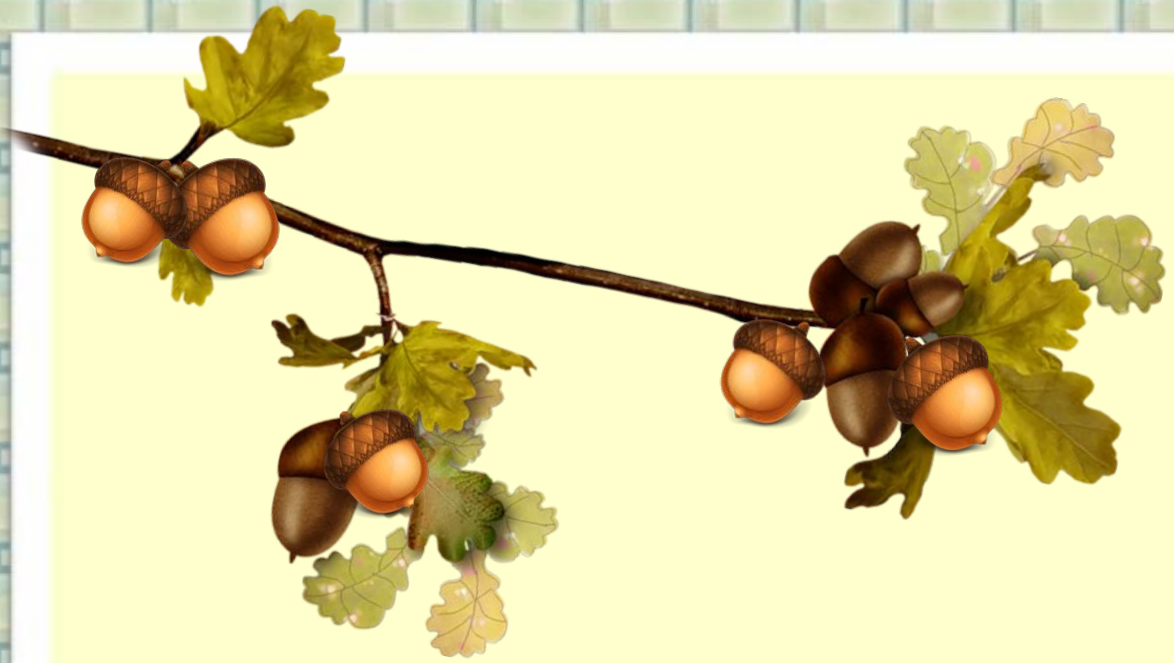

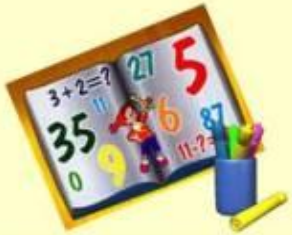

2 + 1 = 3

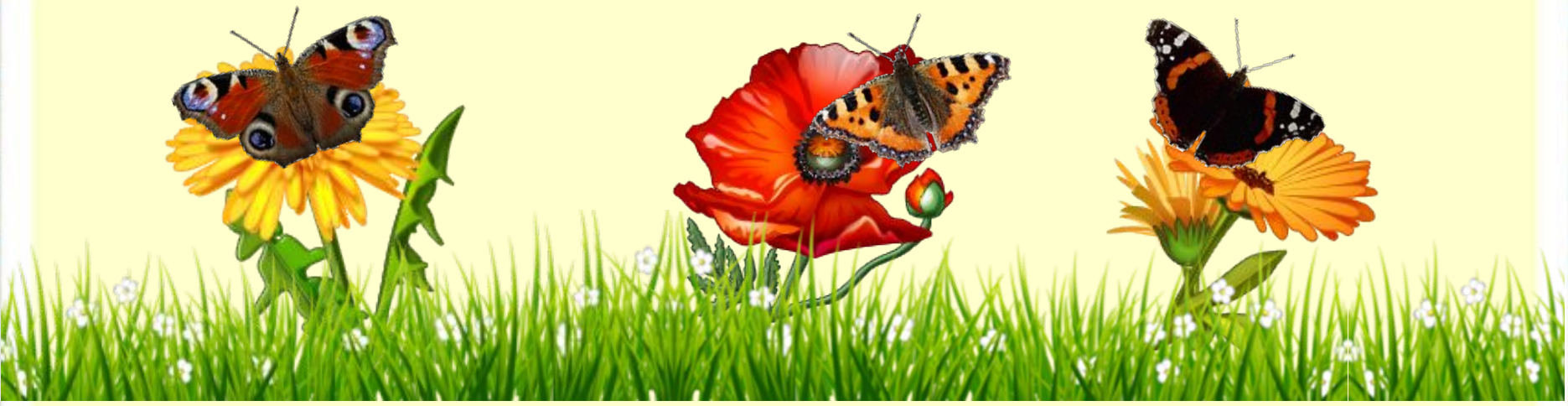

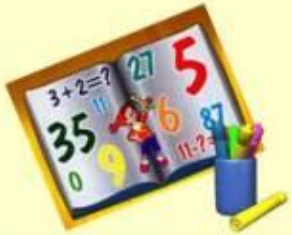

3 - 1 = 2

Интернет-ресурсы

Слайд анимационного письма цифры 3
http://www.metod-kopilka.ru/prezentaciya_po_matematike_quotuchim_cifryquot_1_klass-22563.htm
Шаблон презентации http://aida.ucoz.ru

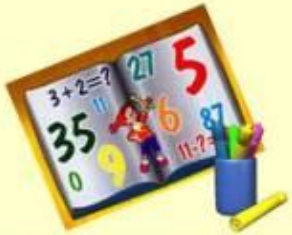