Урок математики.
1 класс.
Решение задач.

Составил учитель начальных классов
МОУ « Школа № 222»
Михалева Людмила Ивановна

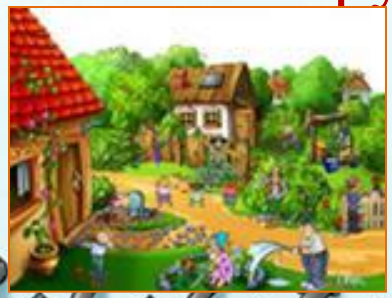

Тема урока спрятана в шараде
Нам, ребята, разгадать шараду надо.
Первое – предлог.
Второе- летний дом,
А целое, порой, решается с трудом.

Под, в, за,
от, перед

задача

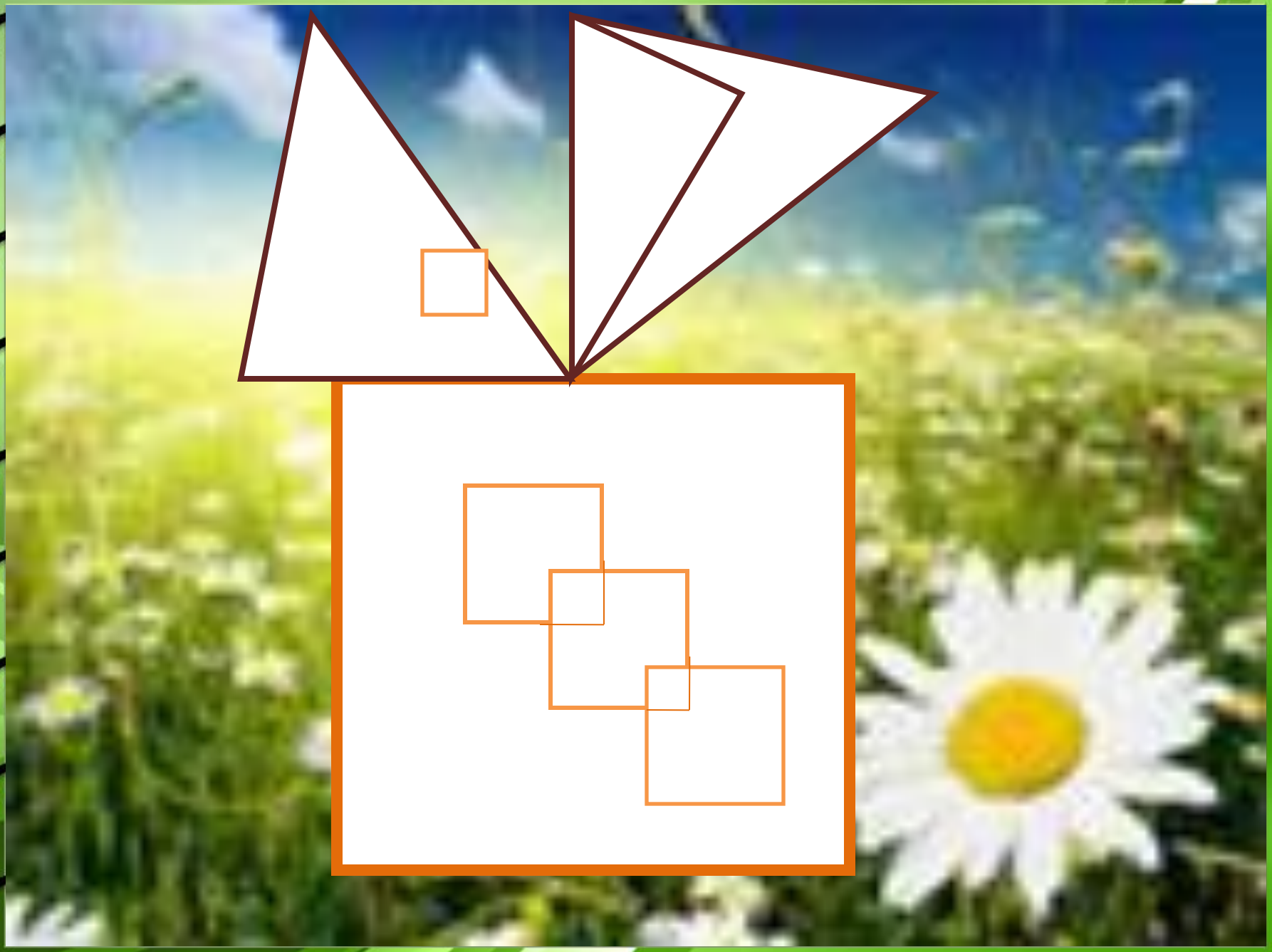

и	13-3=10
н	20-1=19
п	19-10=9

в	9+9=18
х	7+8=15
у	6+6=12

18	10	19	19	10

9	12	15

Винни - Пух

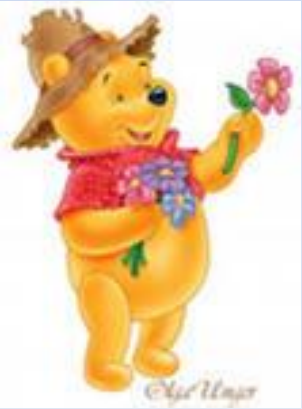

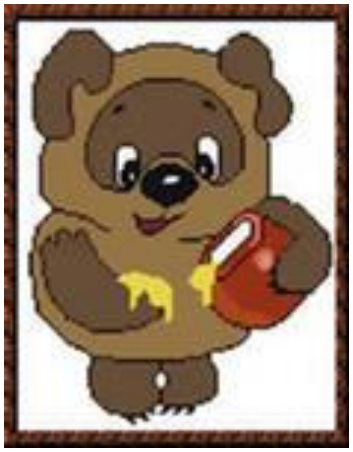

6кг? 6кг?

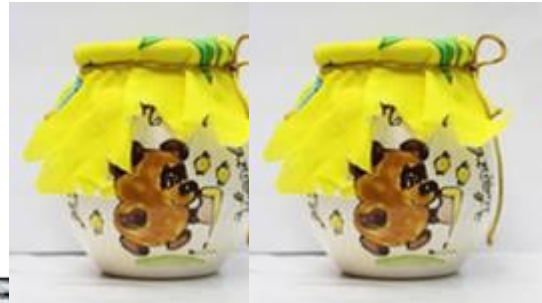

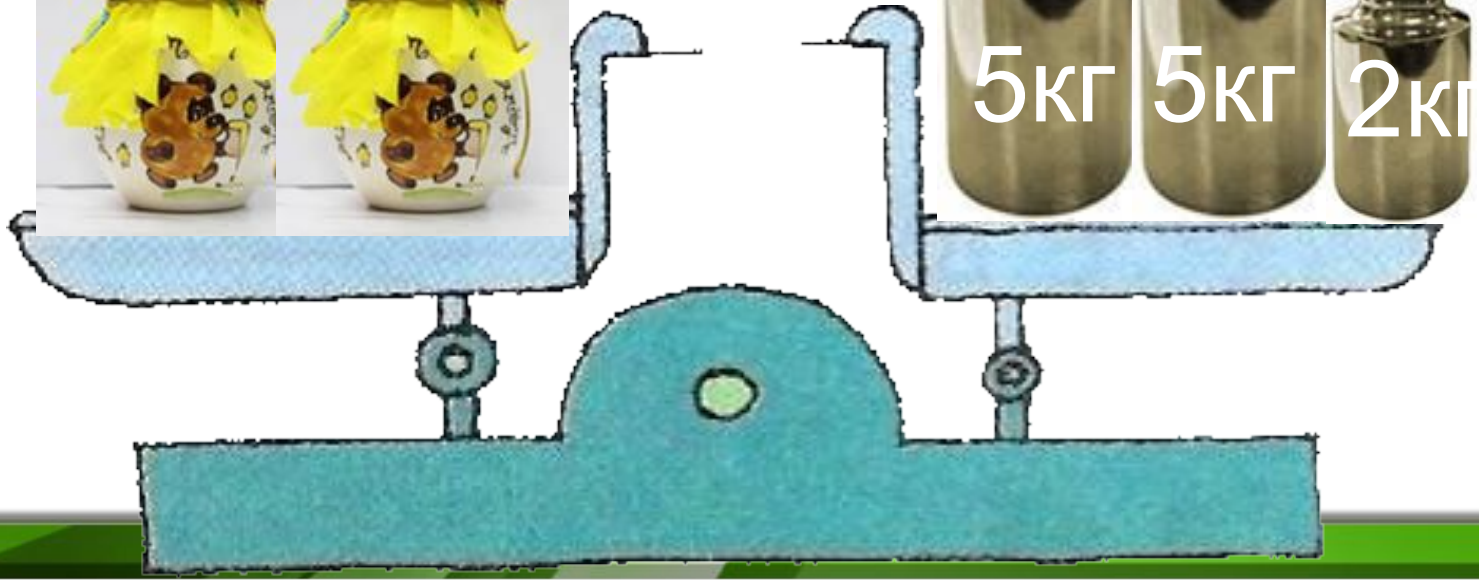

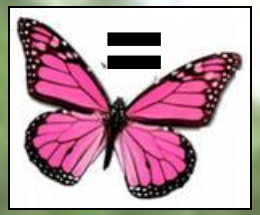

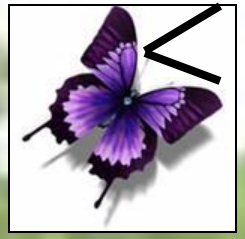

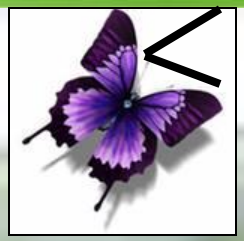

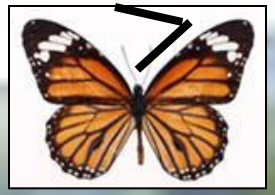

19 см

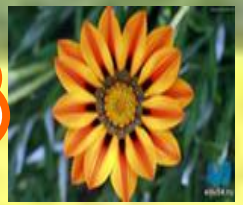

16 см

10 см

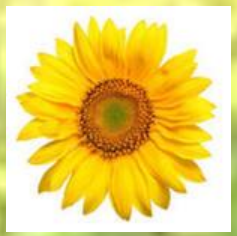

1 дм

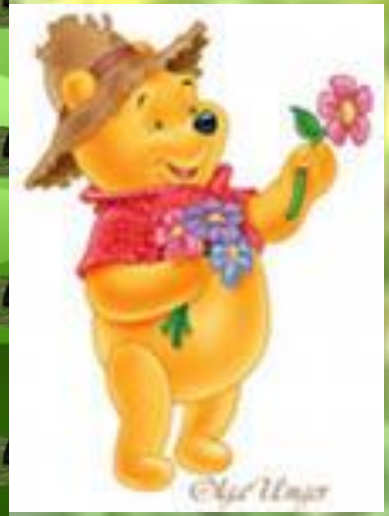

2 см

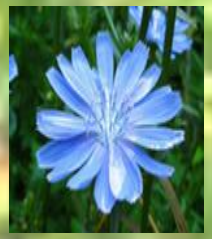

2 дм

1 дм 5 см

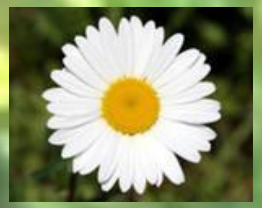

17 см

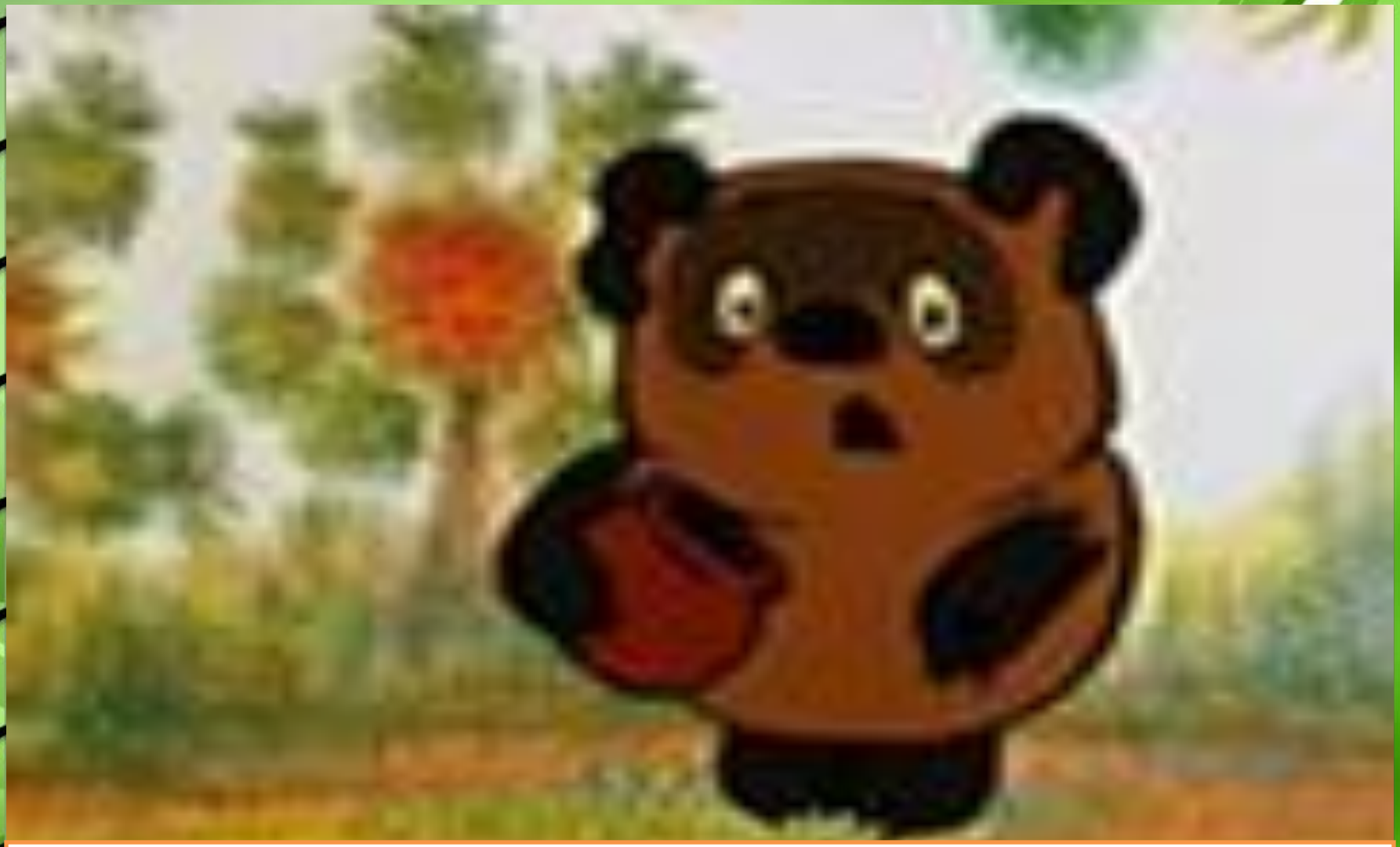

В бочонке было 12 кг мёда. Винни- Пух съел 10 кг .Сколько кг мёда осталось в бочонке?

Было- 12 кг

Съел- 10 кг

Осталось- ? кг

12 – 10 =2 (кг)

Ответ: в бочонке осталось 2 кг мёда.

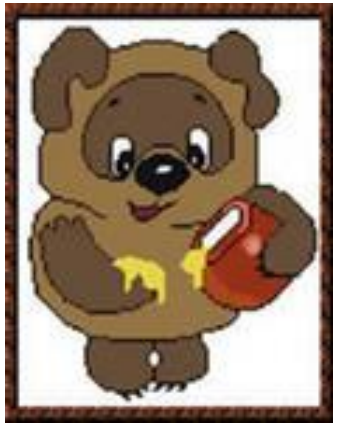

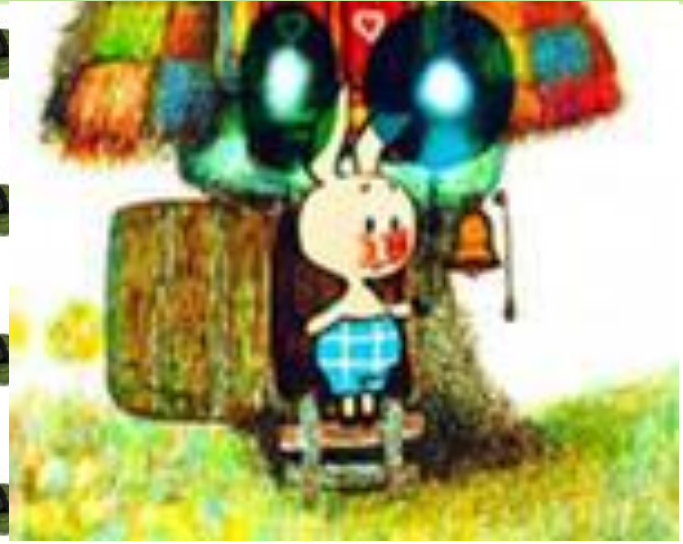

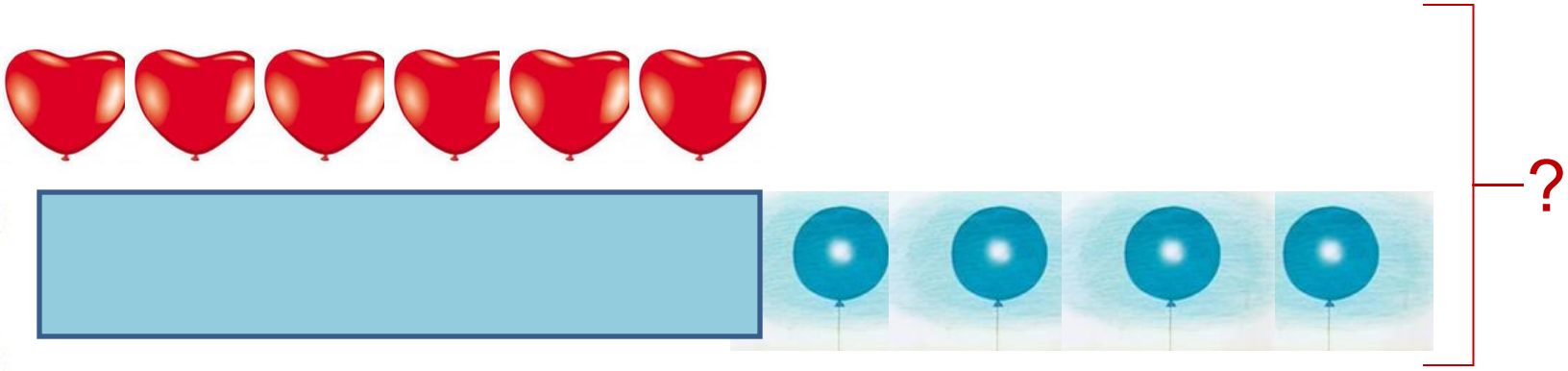

Пятачок надул 6 красных шаров, а синих на 4 больше. Сколько шаров надул Пятачок?

Красных- 6 ш.
Синих -?, на 4 ш. Б.

? ш.

1)6+4=10(ш.) – синих.

2)6+10=16 (ш.)

Ответ: 16 шаров всего надул Пятачок.

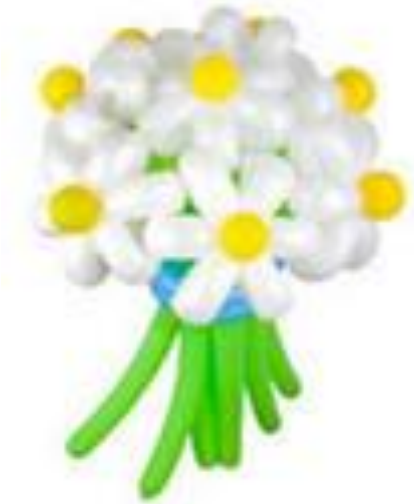

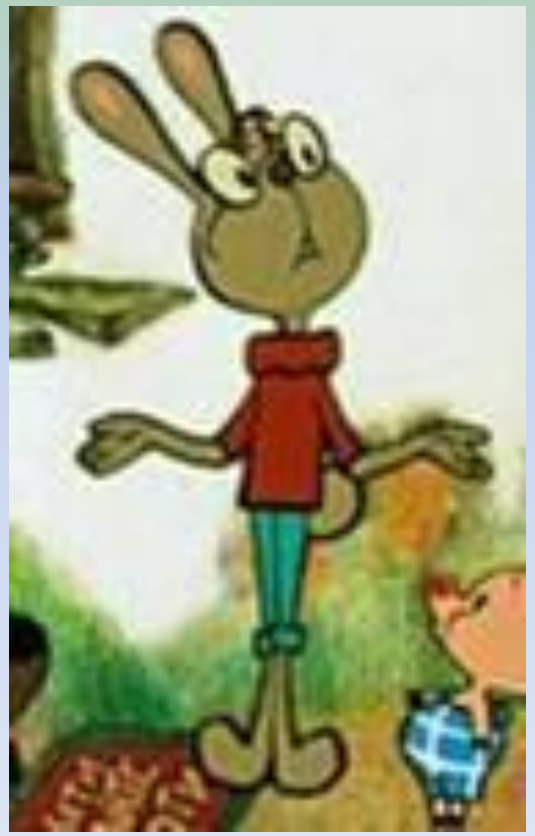

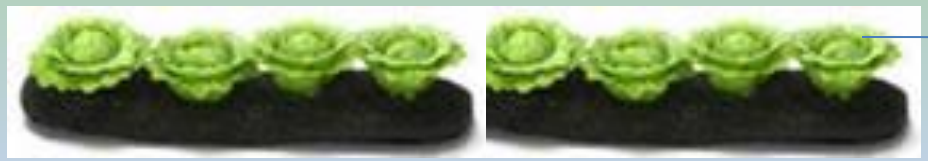

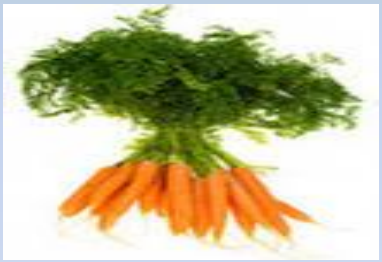

На одной грядке было 8 кочанов капусты, а на другой грядке росла морковь. Моркови было на грядке 18 штук. На сколько меньше кочанов капусты, чем моркови?

18 штук

На ? ш. м

18 - 8 = 10 (ш.)

Ответ: на 10 кочанов капусты меньше, чем моркови.

Кто поздравил первым ослика ИА, если известно, что Пятачок поздравил раньше, чем Винни-Пух, но позже, чем Кролик.

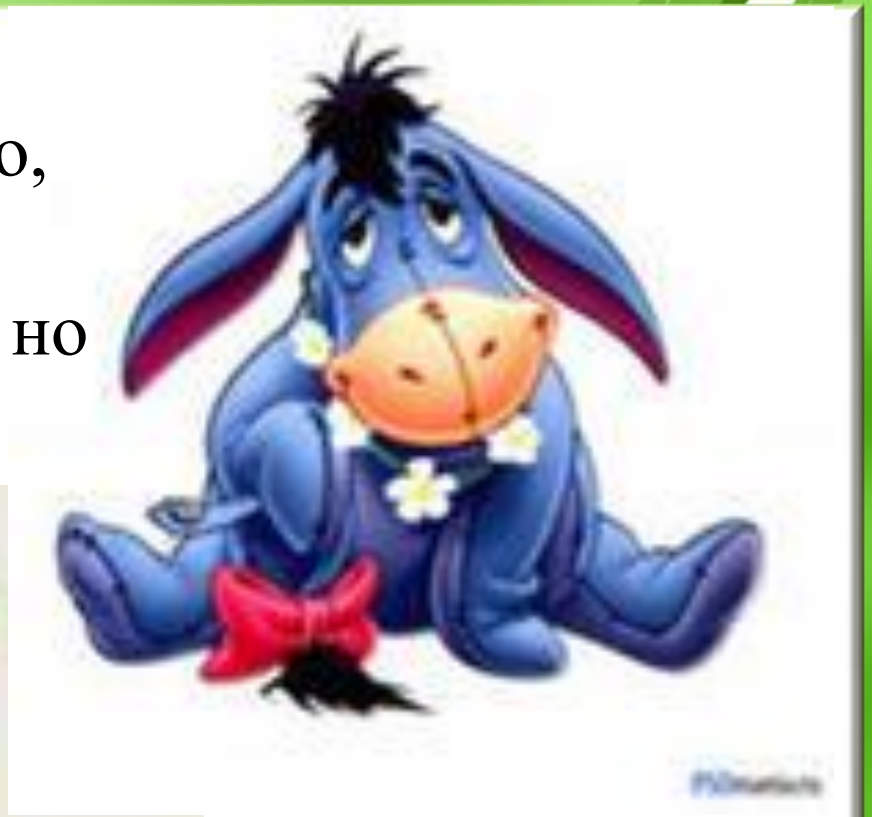

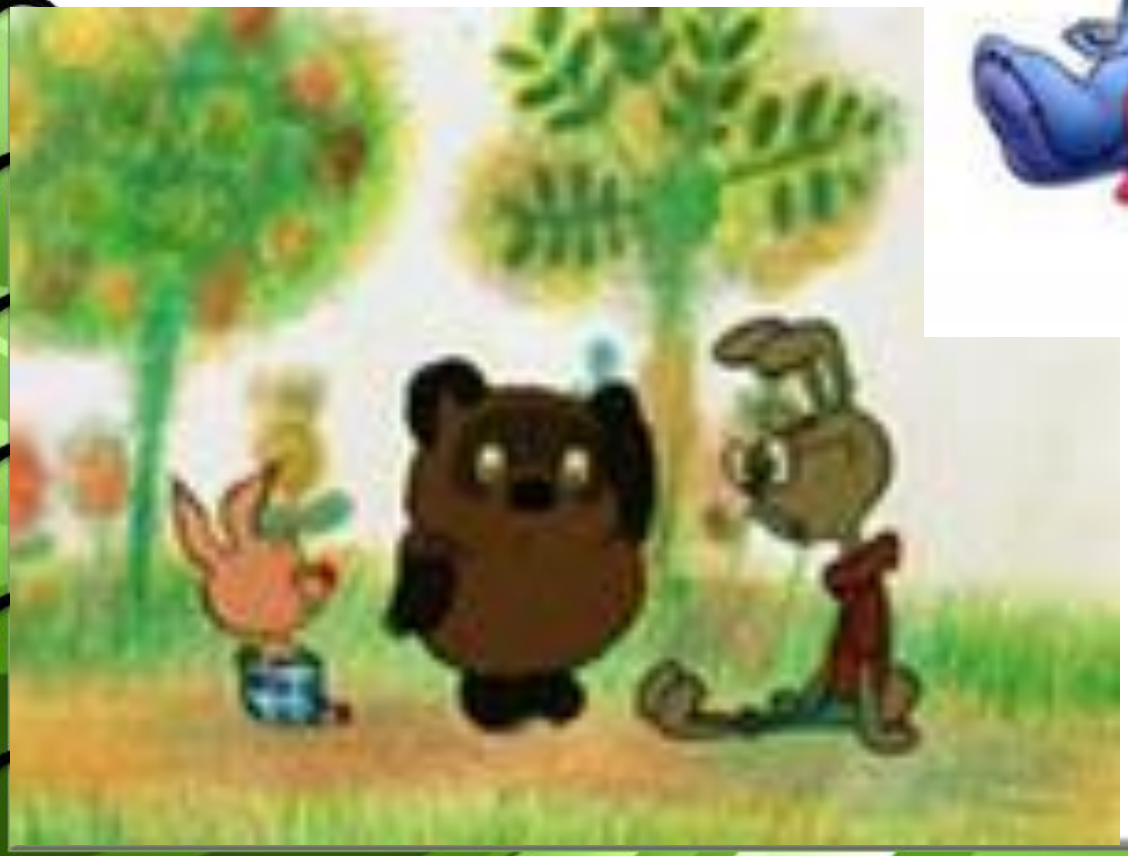

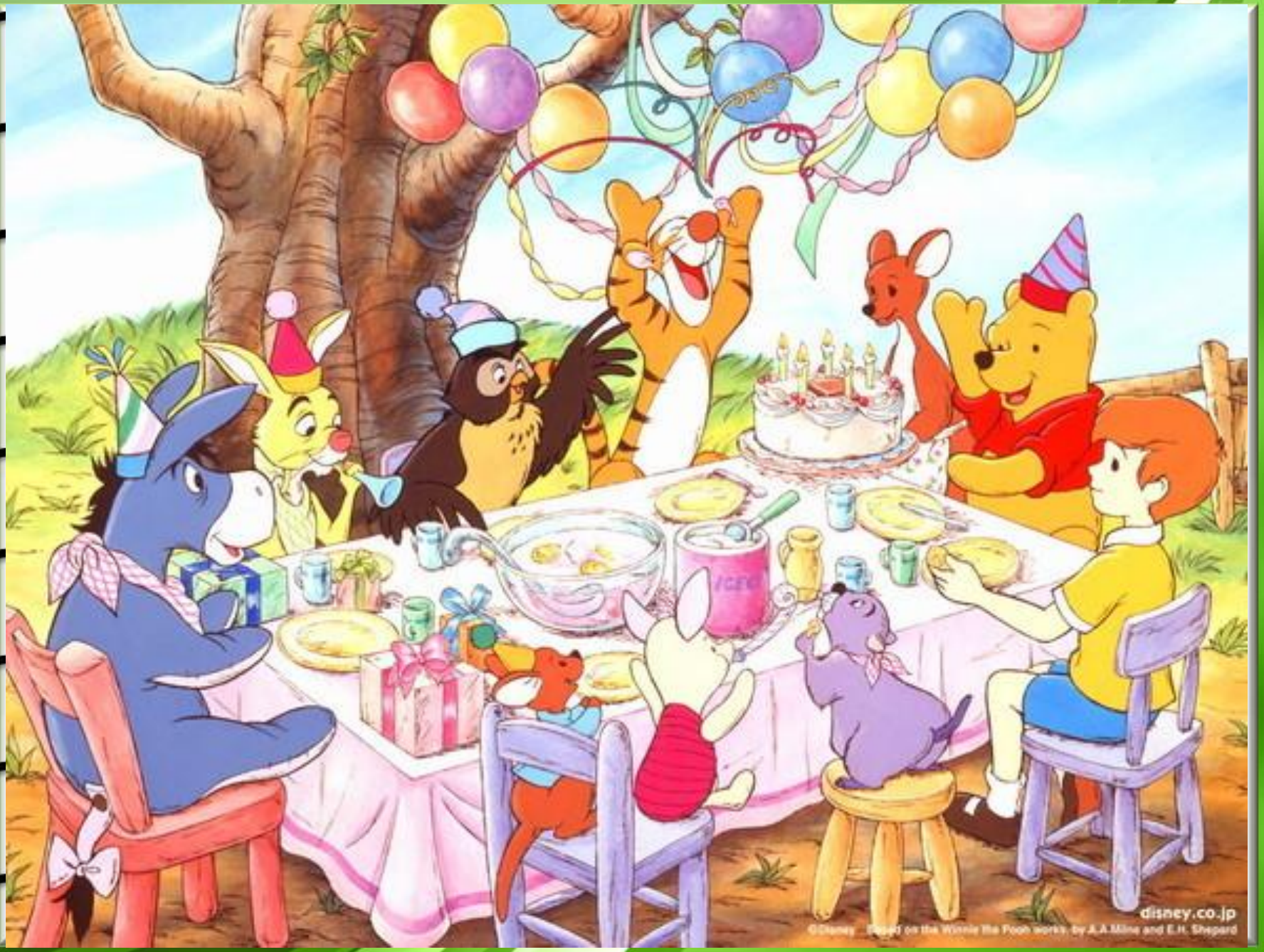
disney.co.jp
©Disney Based on the Winnie the Pooh works, by A.A.Milne and E.H. Shepard