Геометрические фигуры

Выполнил:

Воспитатель МКДУ «Радченский детский сад «Радуга».

Иванова Ана Борисовна

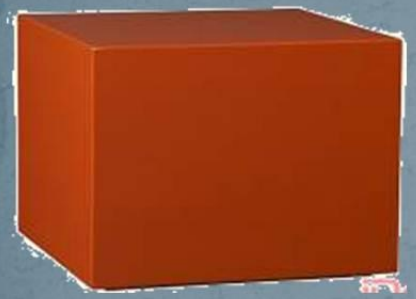

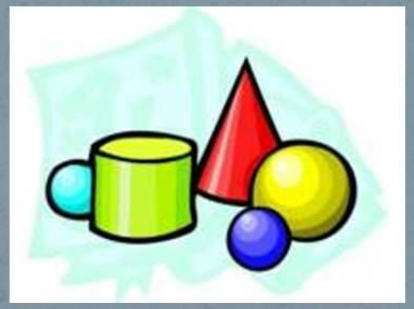

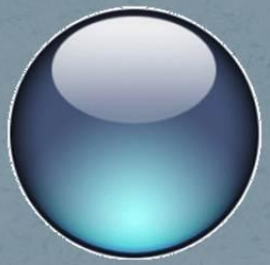

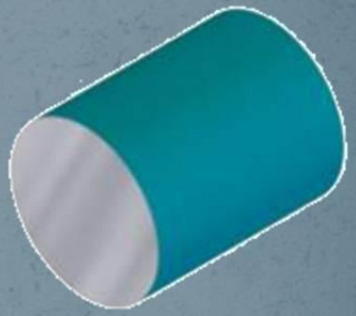

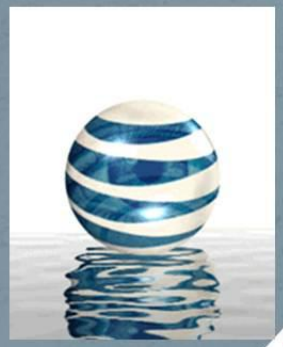

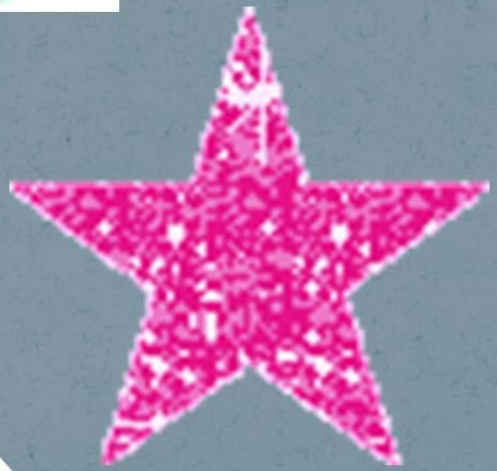

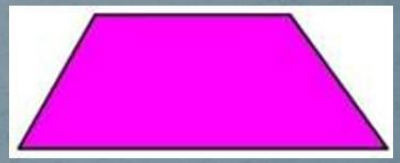

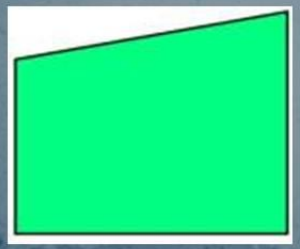

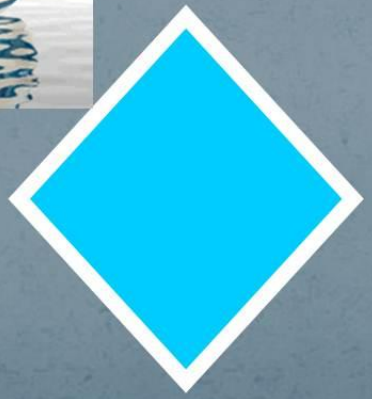

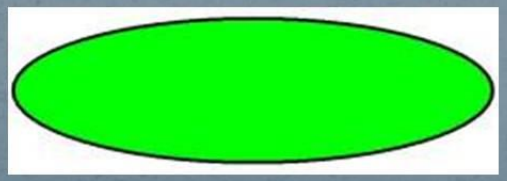

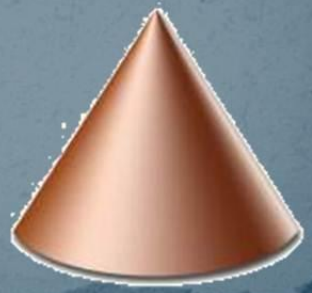

- Где – то далеко – далеко в глубине Вселенной есть такая планета Геометрия. Там живут все геометрические фигуры.

Геометрические фигуры.

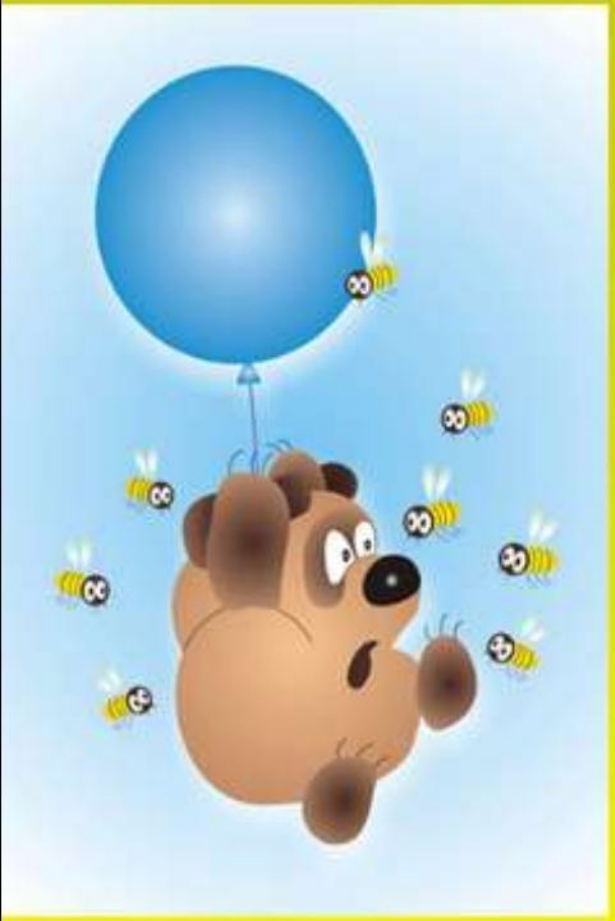

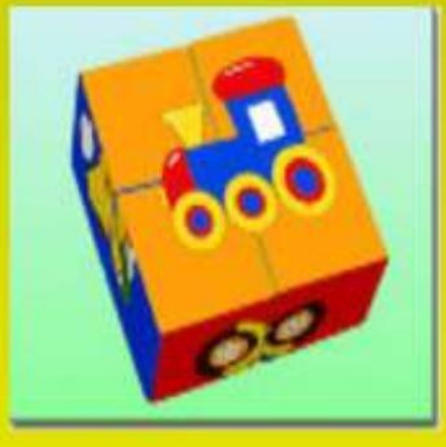

Найди на картинках знакомые геометрические фигуры.

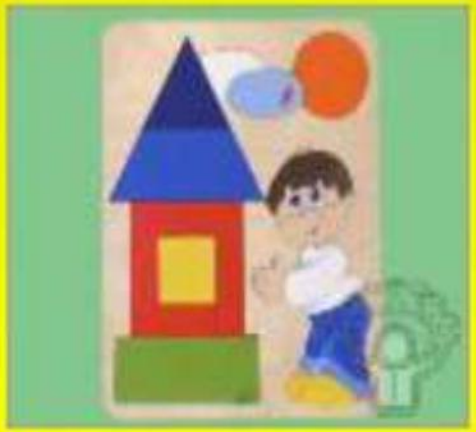

Какие геометрические фигуры нарисовал карандаш?

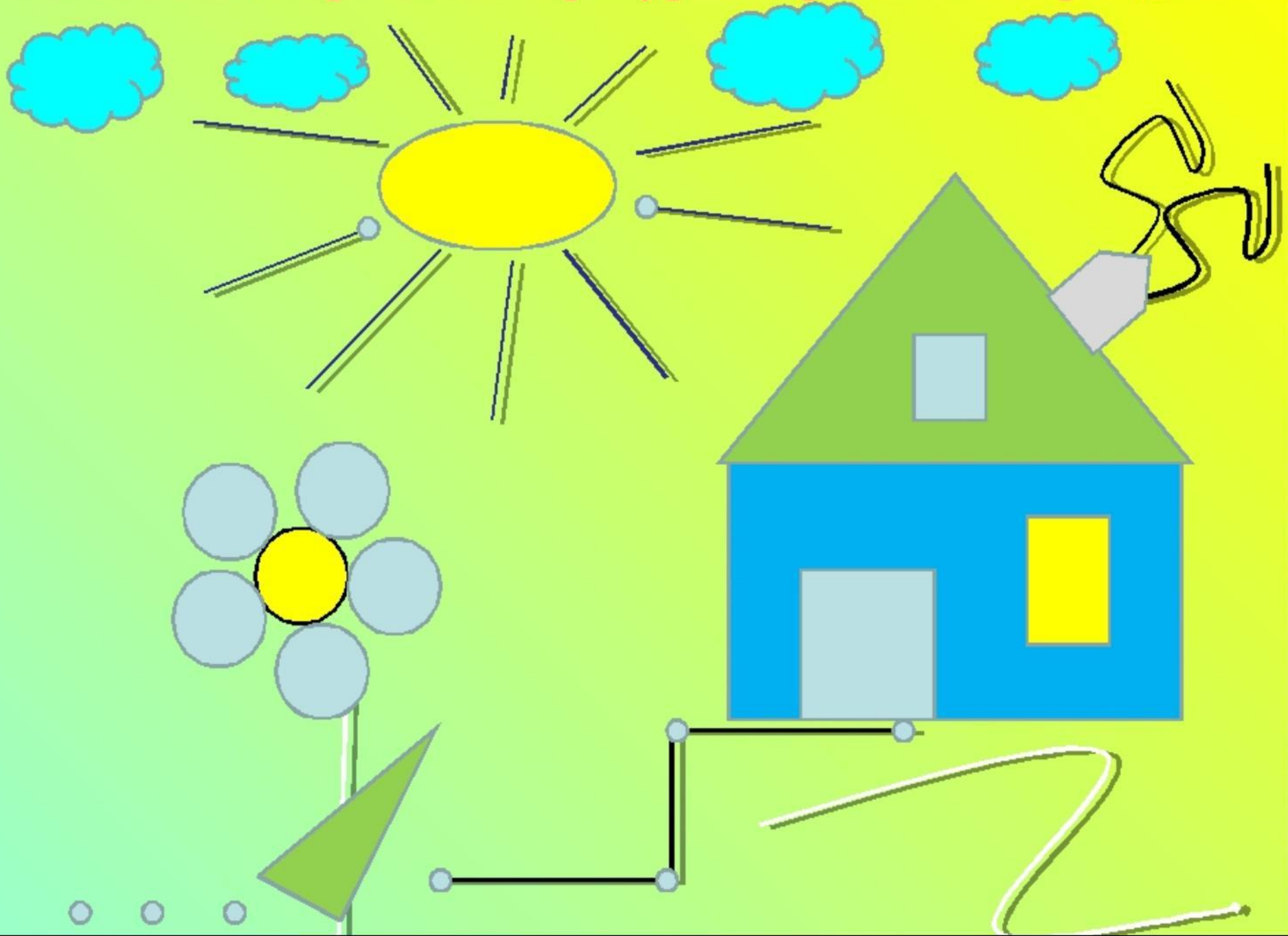

Из каких геометрических фигур состоит домик?

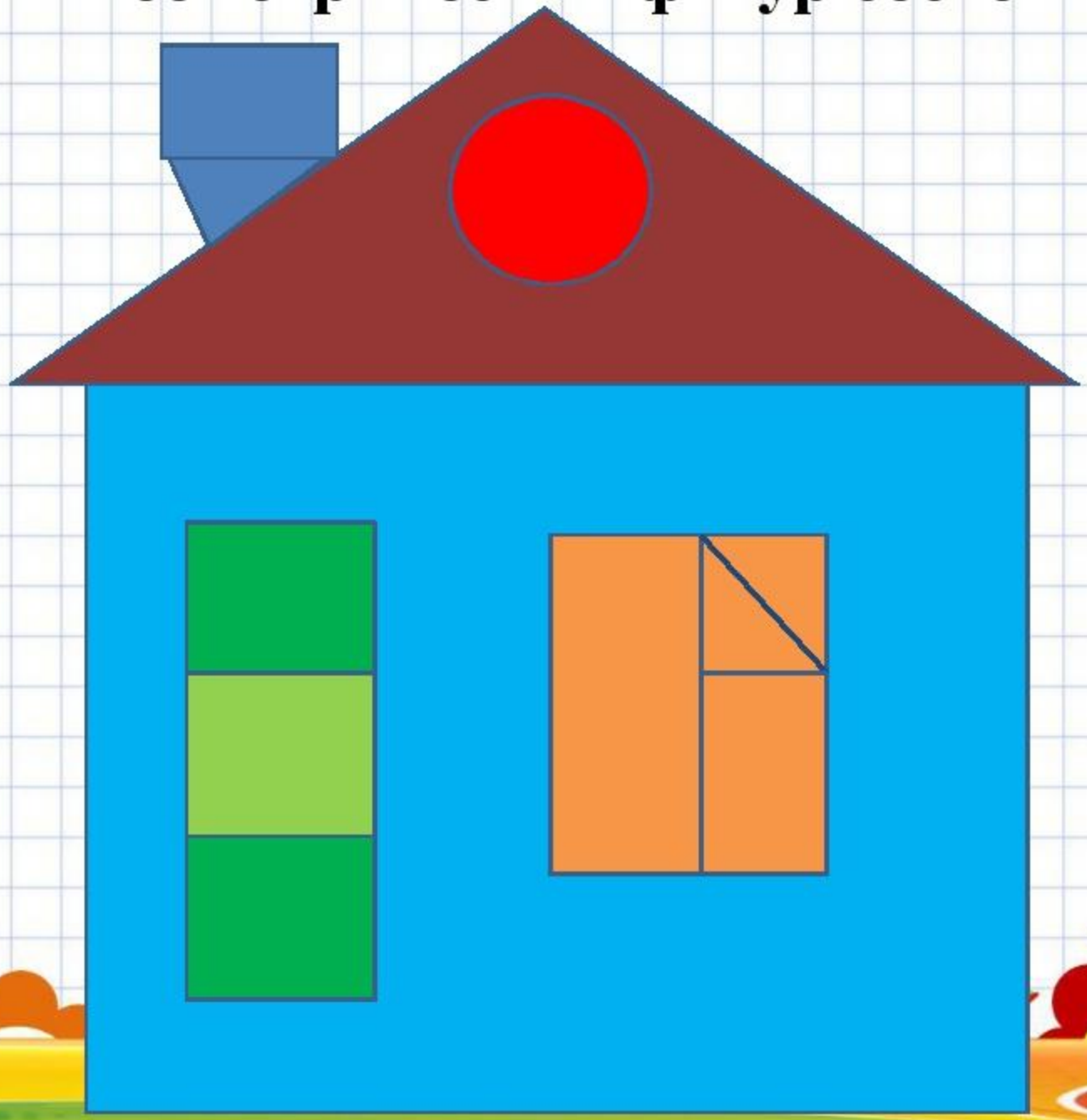

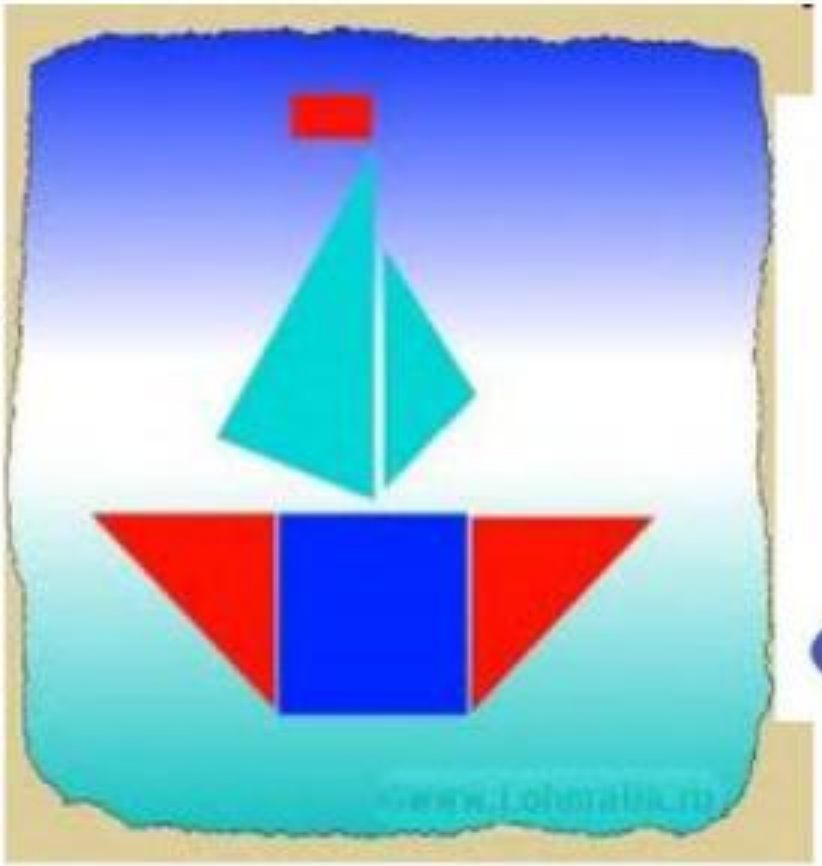

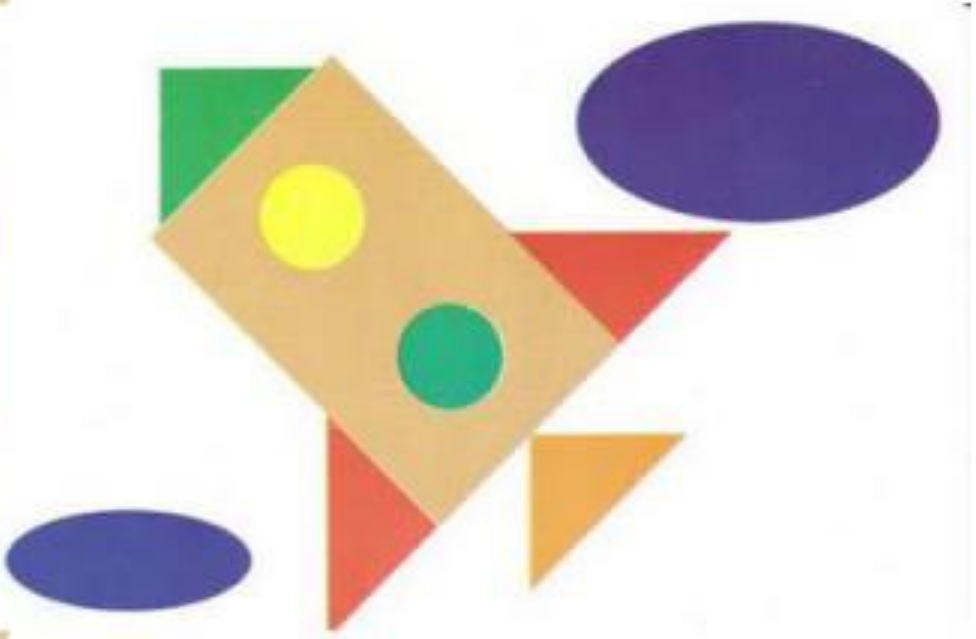

Какие геометрические фигуры
были использованы в аппликации?
Каких фигур больше?

Покажи и назови геометрические фигуры.

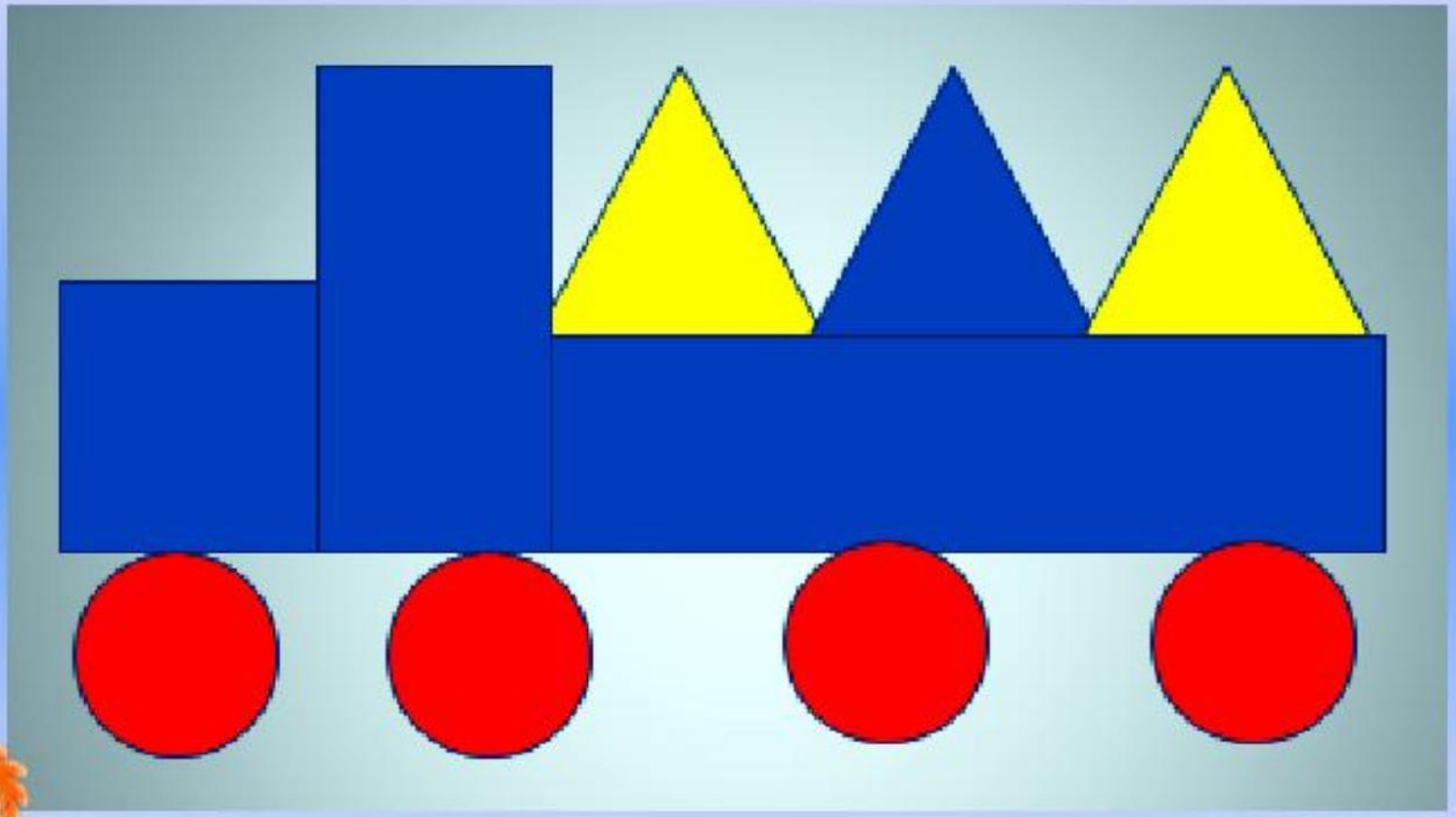

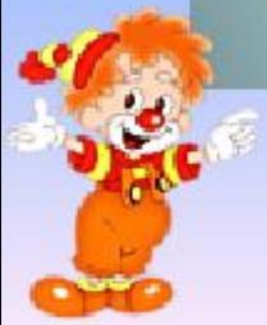

Загадки о геометрических фигурах

Нет углов у меня
И похож на блюдце я,
На медаль, на блинок,
На осиновый листок.
Людям я старинный
друг.
Называют меня … круг.

КРУГ

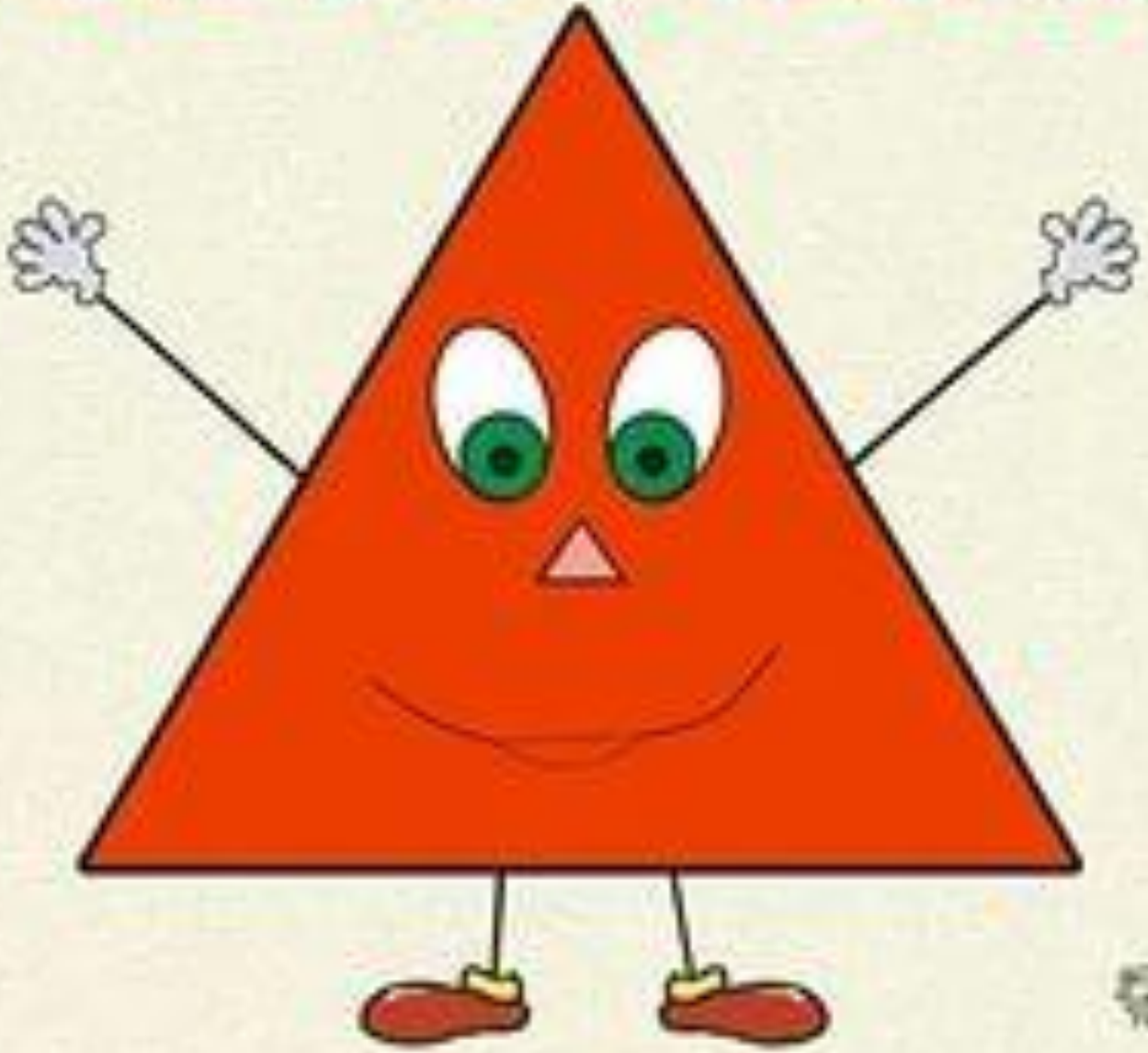

Три угла, три стороны.
Могут разной быть длины.
Если стукнешь по углам,
То скорей подскочишь сам! Треугольник.

ТРЕУГОЛЬНИК

MyShare

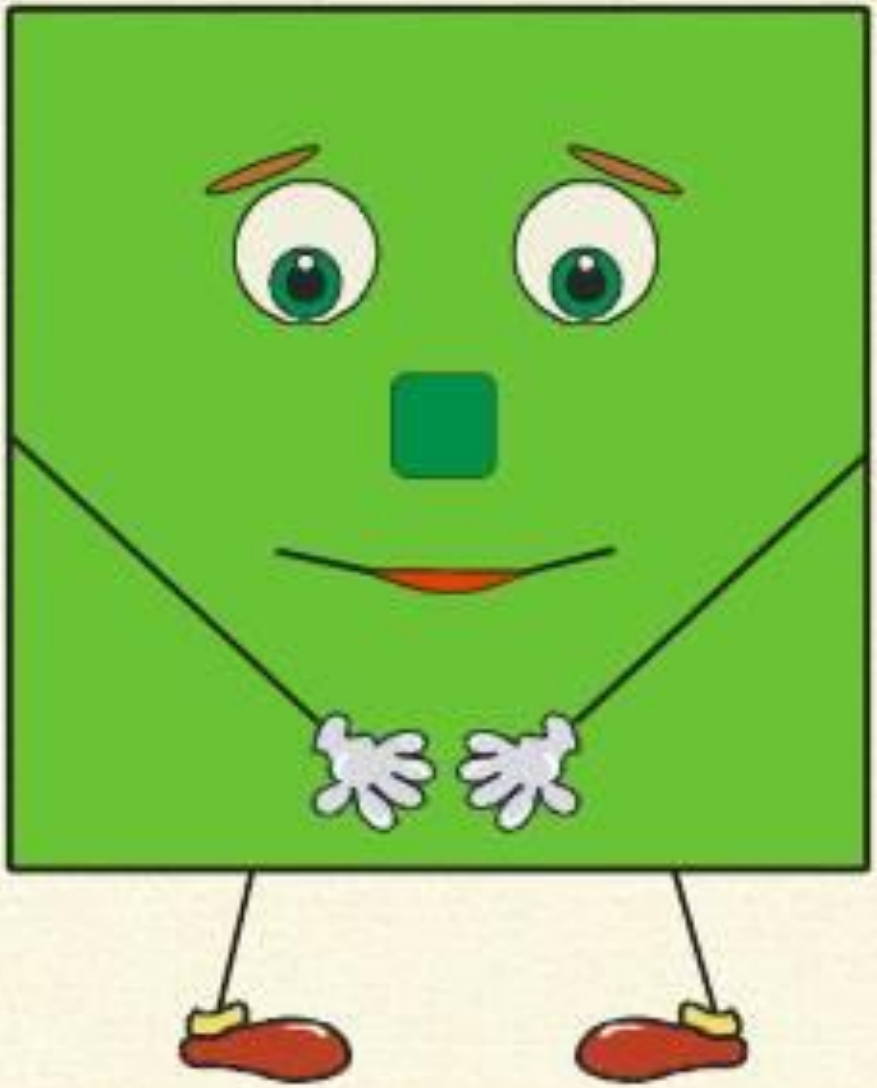

Четыре угла и четыре сторонки,
Похожи точно родные сестренки.
В ворота его не закатишь, как мяч,
И он за тобою не пустится вскачь.
Фигура знакома для многих ребят.
Его вы узнали? Ведь это Квадрат

КВАДРАТ

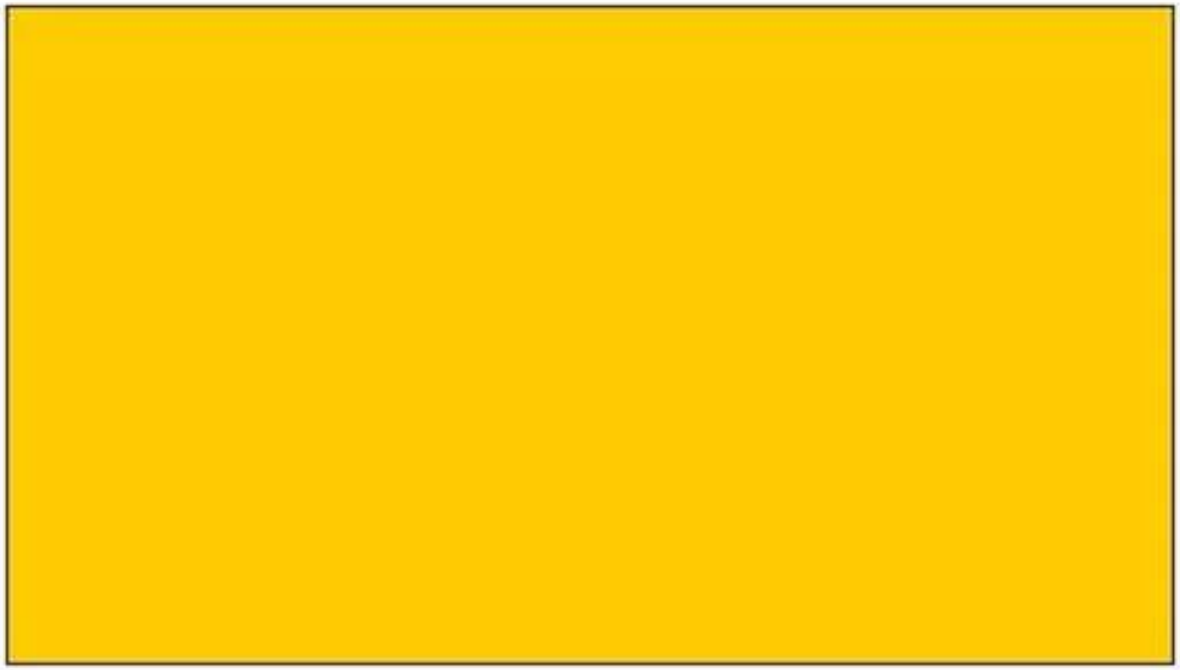

Вы подумайте, скажите ...
Только помнить вы должны:
Стороны фигуры этой
Противоположные равны. Прямоугольник.

прямоугольник

Найди лишнюю геометрическую фигуру

а.

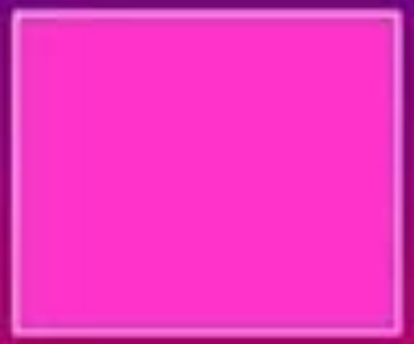

б.

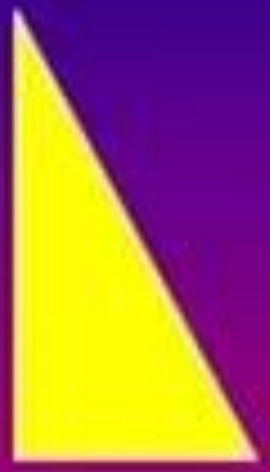

в.

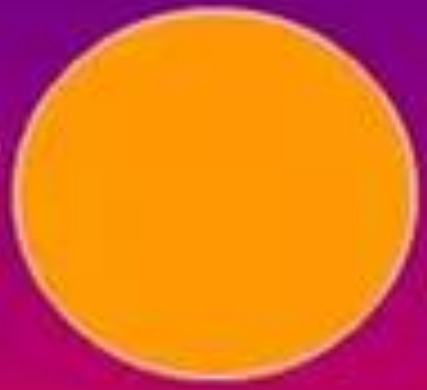

г.

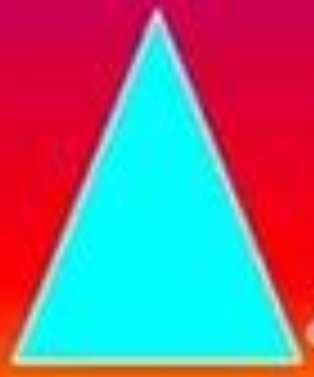

д.

е.

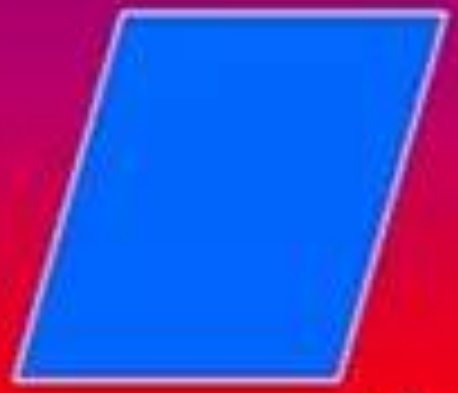

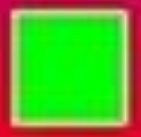

ж.

Спасибо

за внимание!

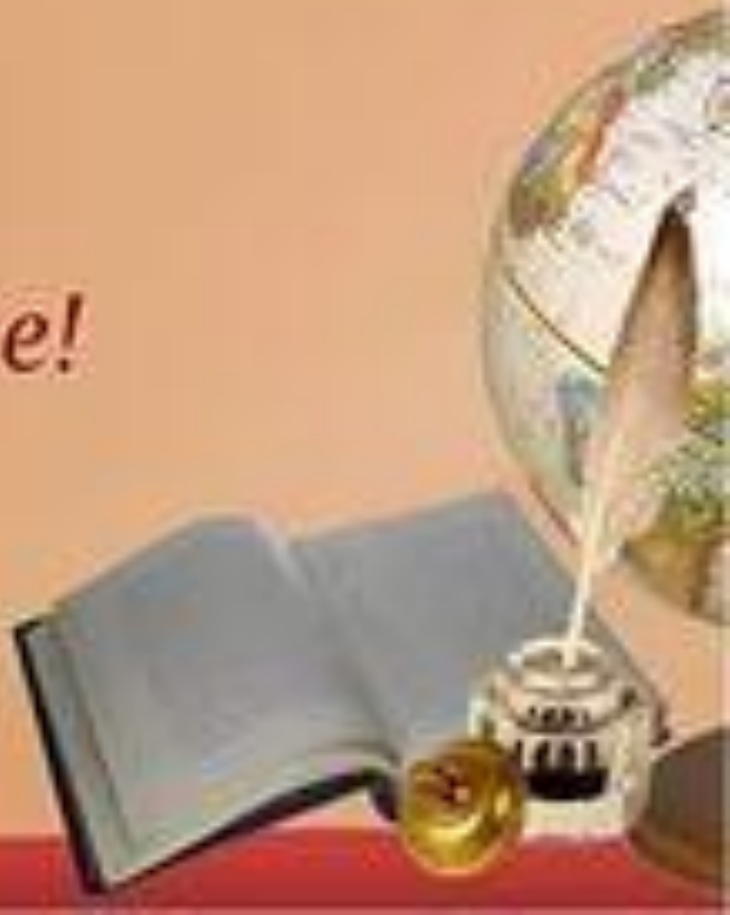