Математика 2 класс

Прямоугольник. Задачи на нахождение третьего слагаемого. Нахождение значений буквенных выражений.

Учитель начальных классов
Алферина Юлия Викторовна
Ореховская ОШ

40, 10, 228, 70, 50, 90

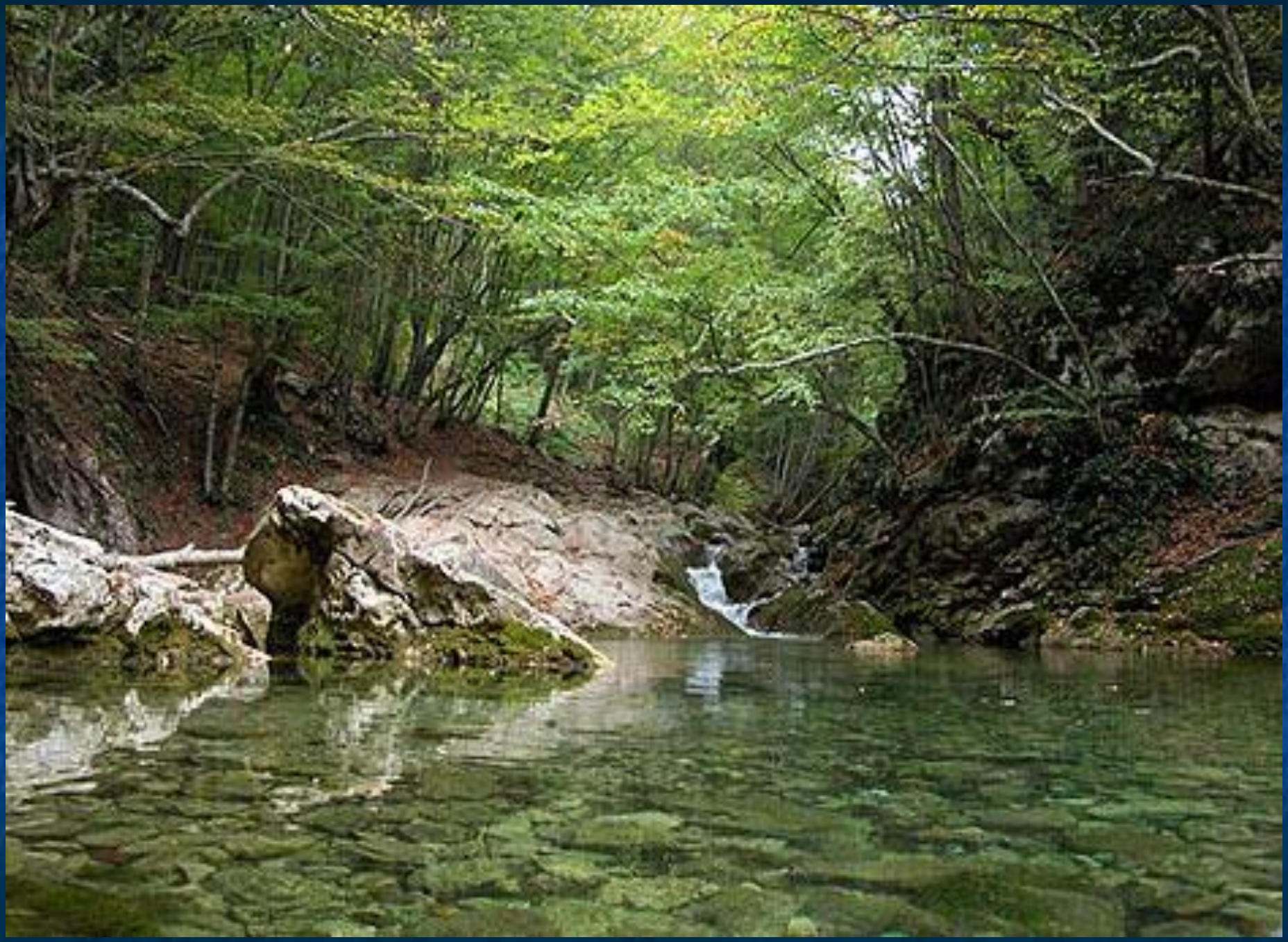

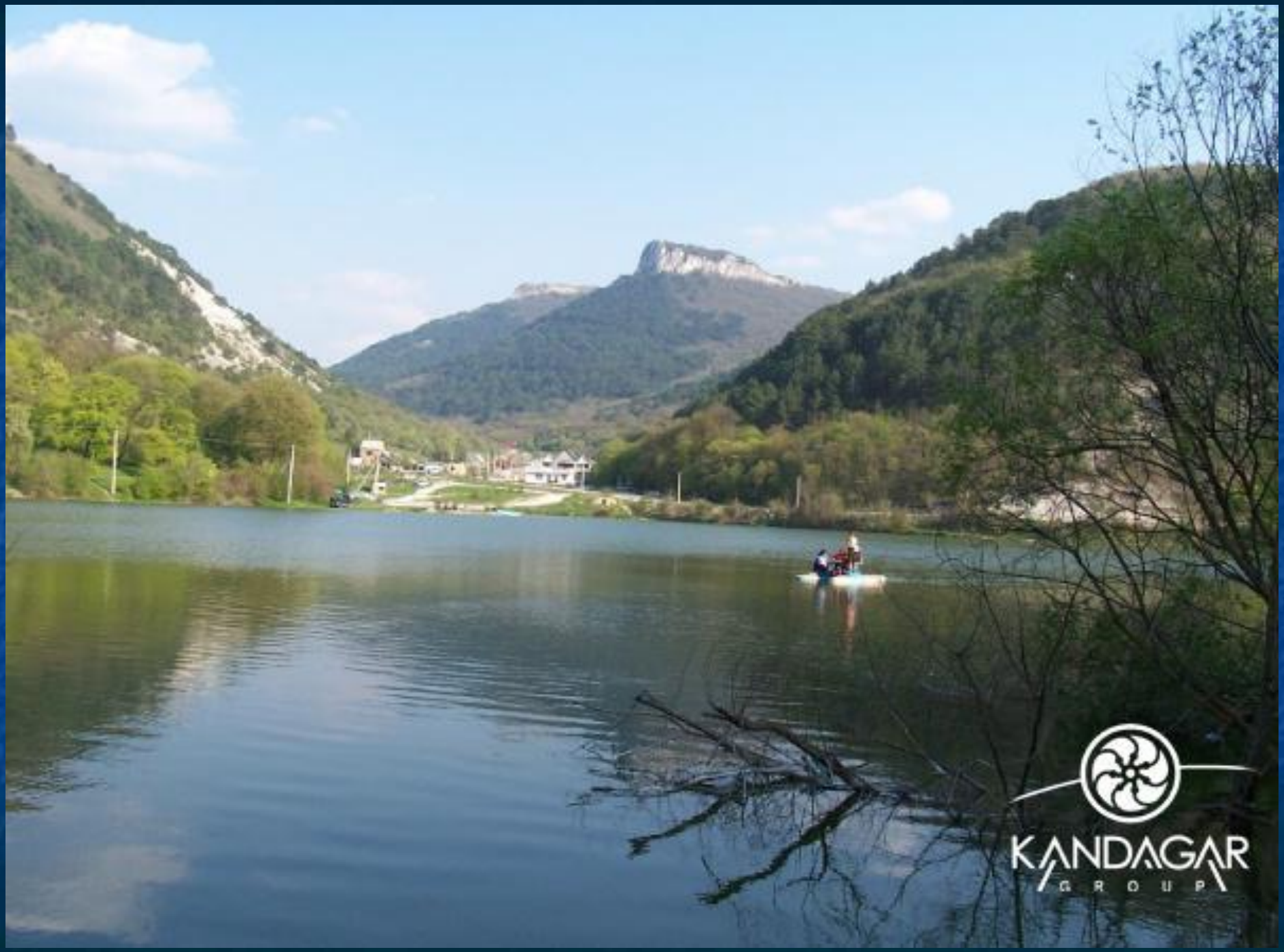
KANDAGAR
GROUP

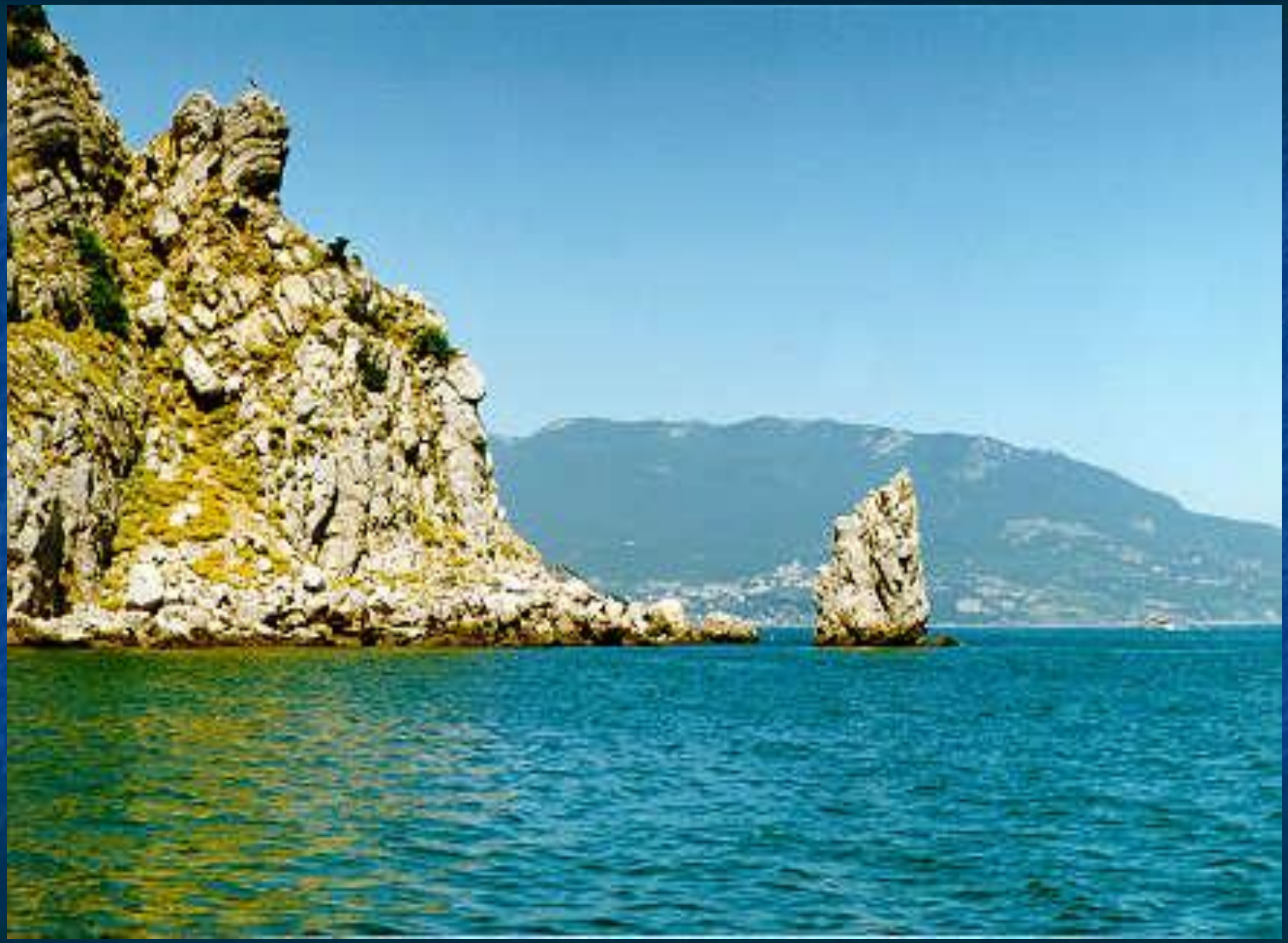

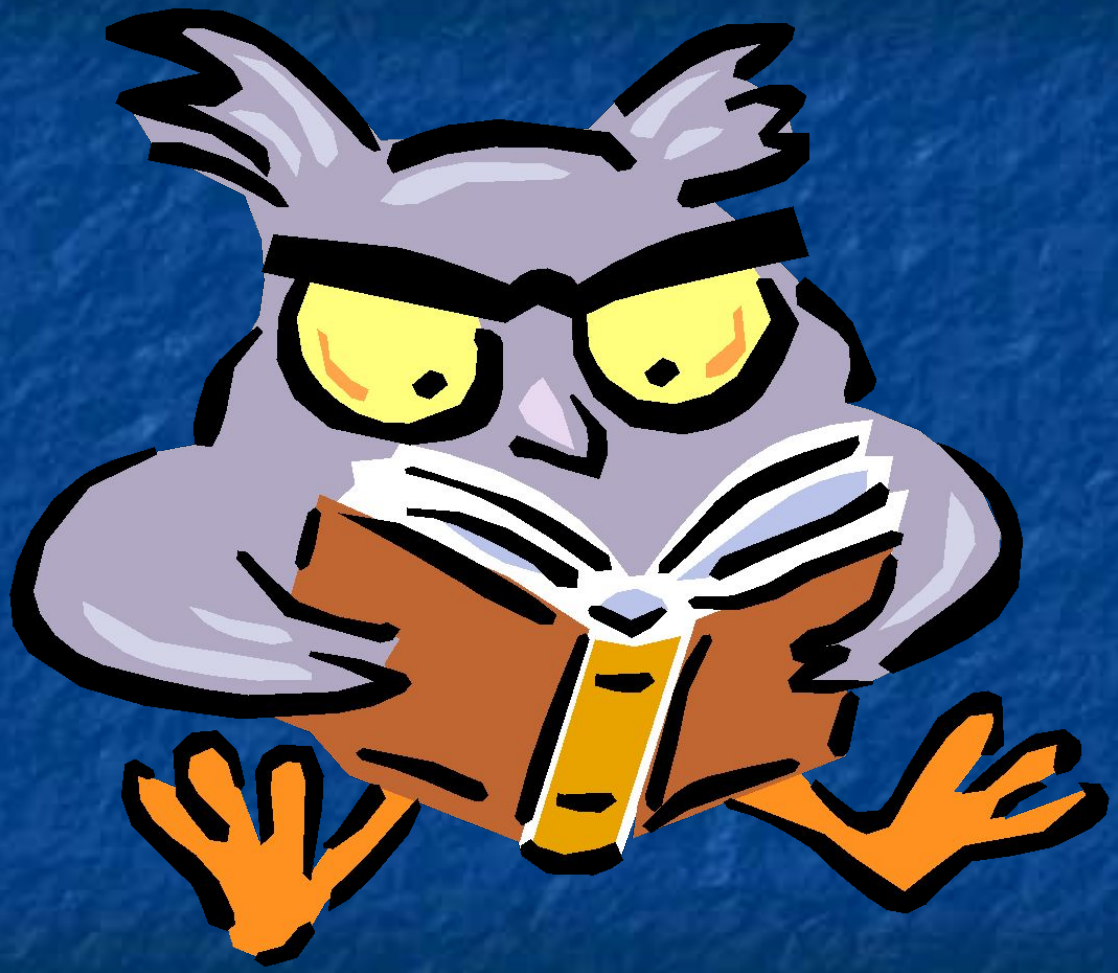

80

20	5	40	30
40	10	30	25
40	10	30	25
50	60	70	20

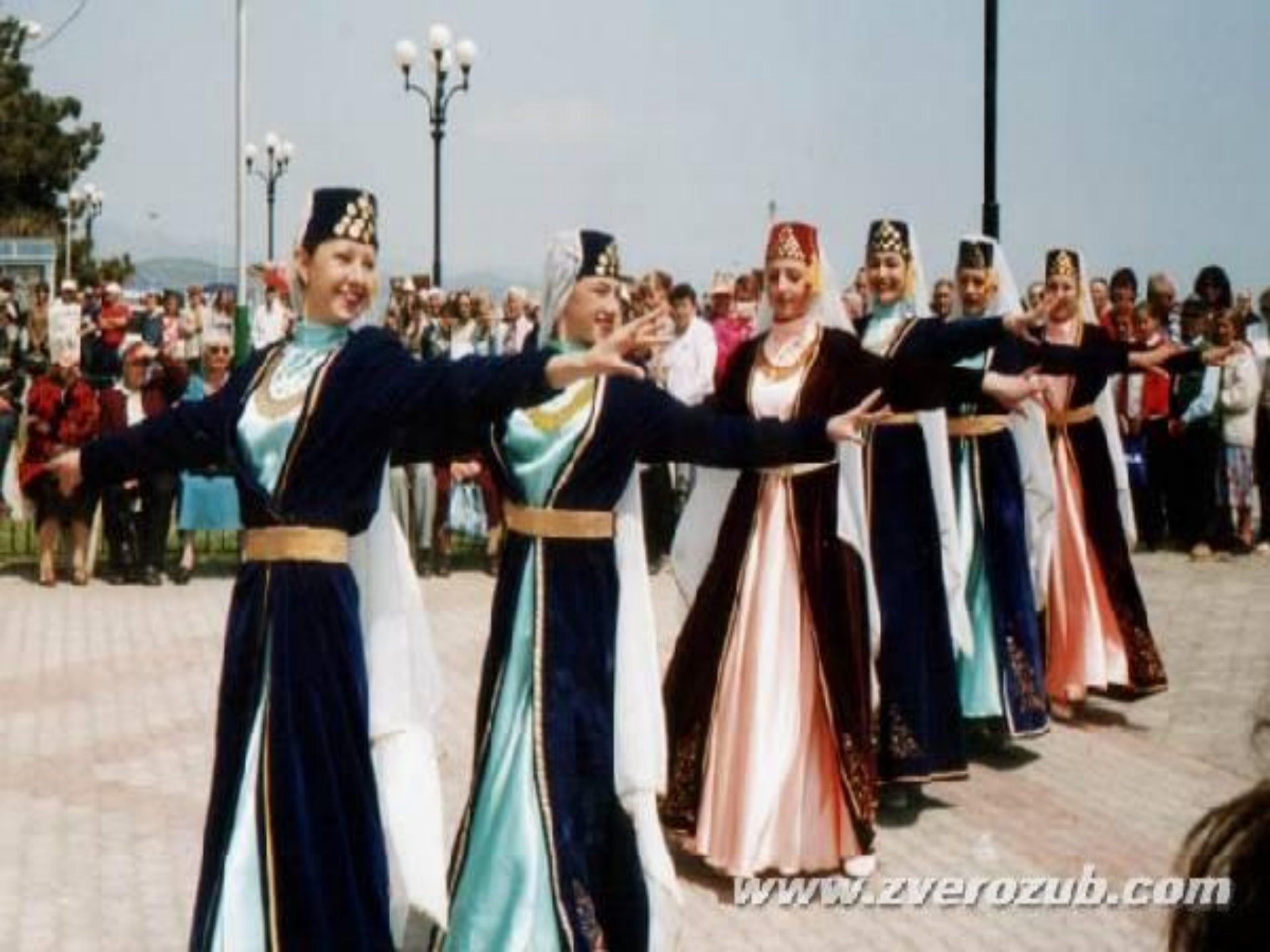
www.zverozub.com

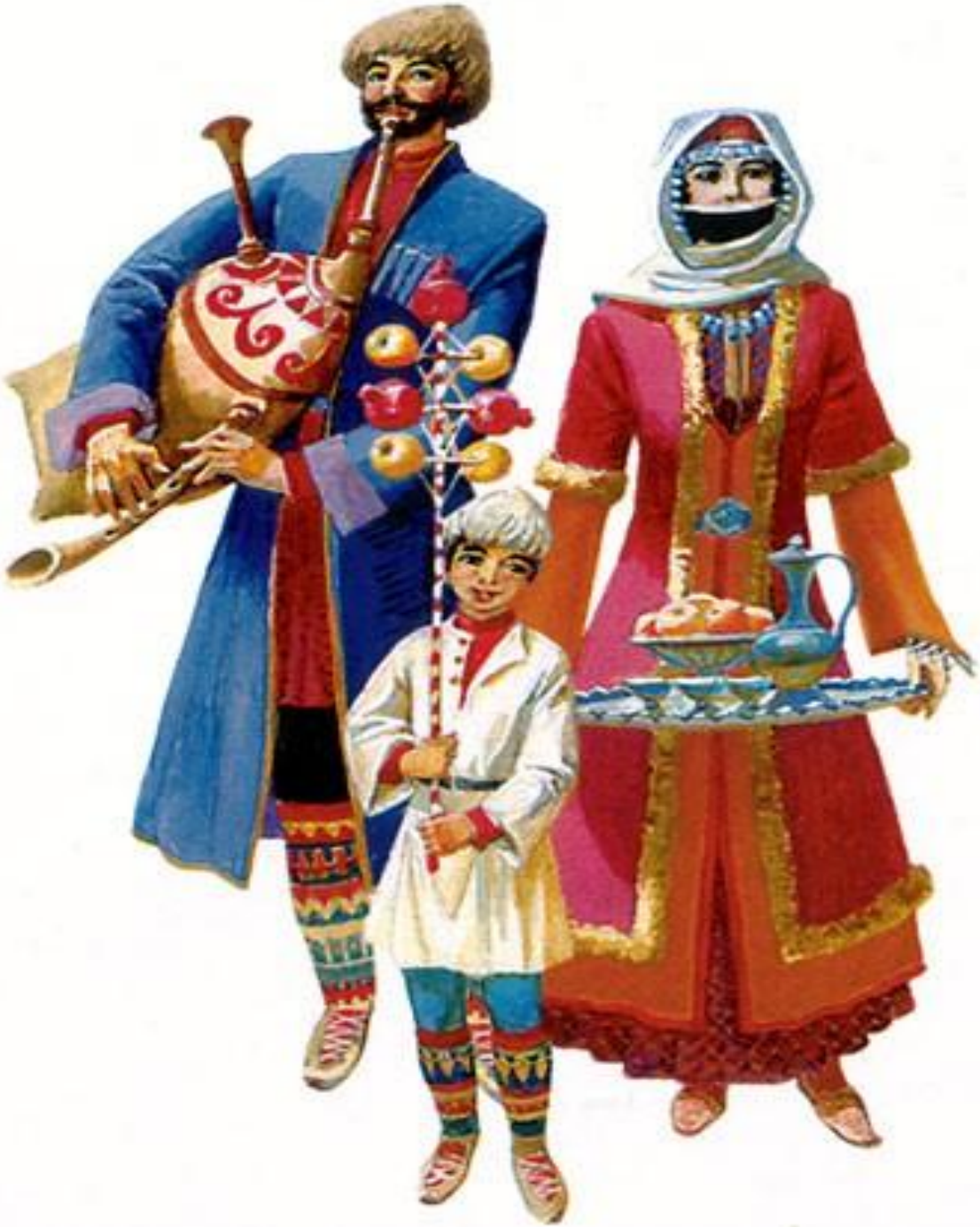

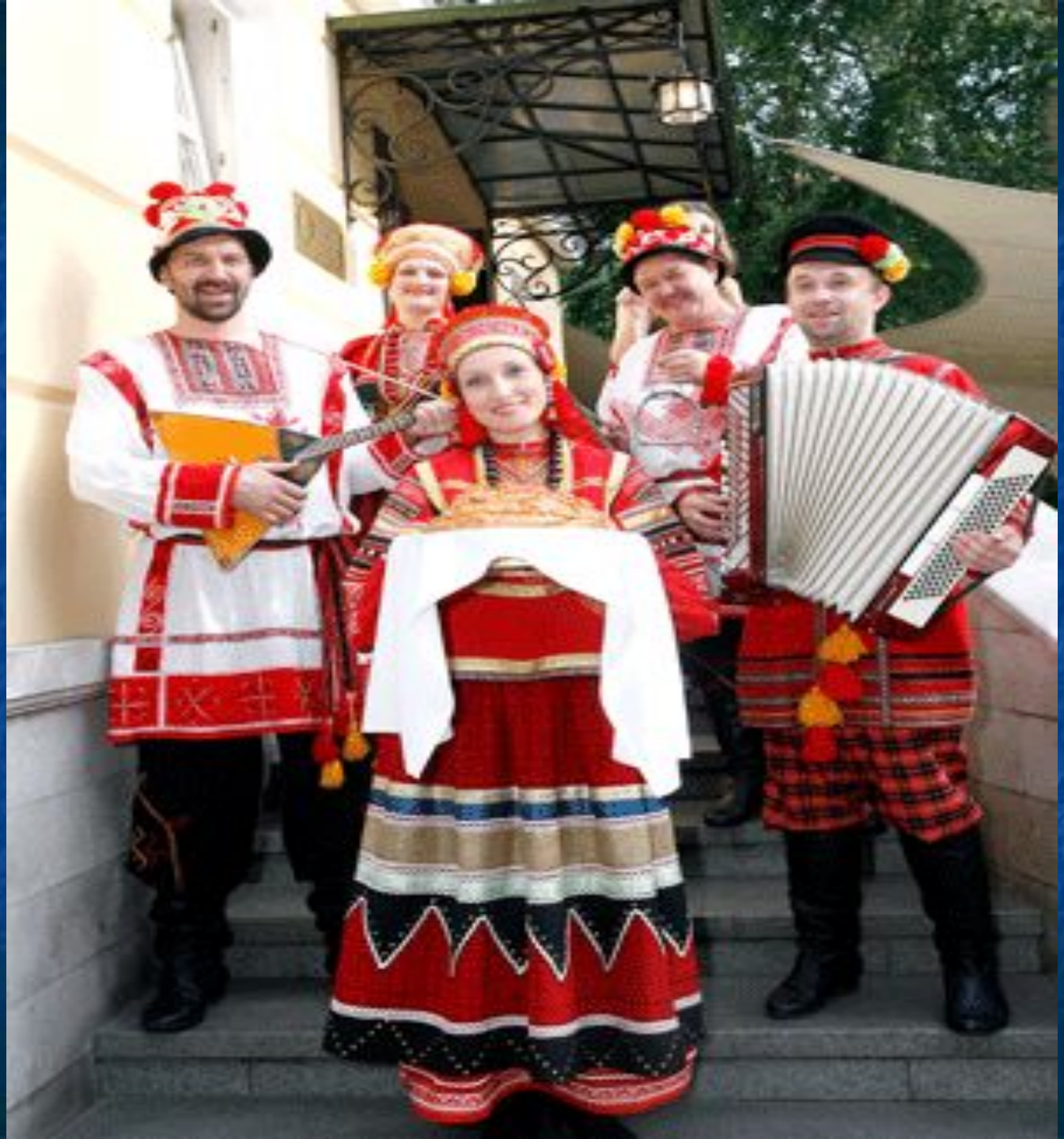

1
5
4
2
5

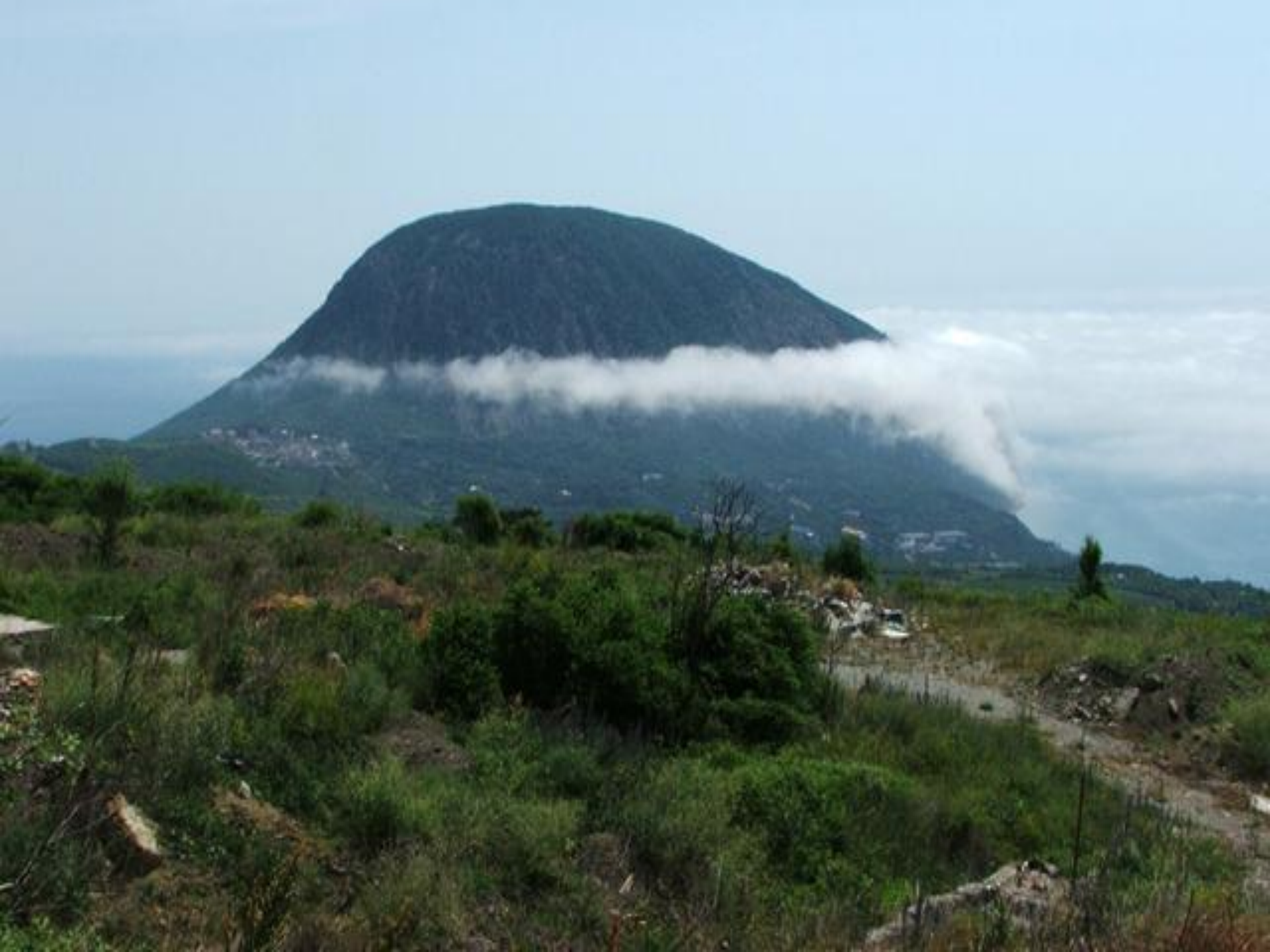

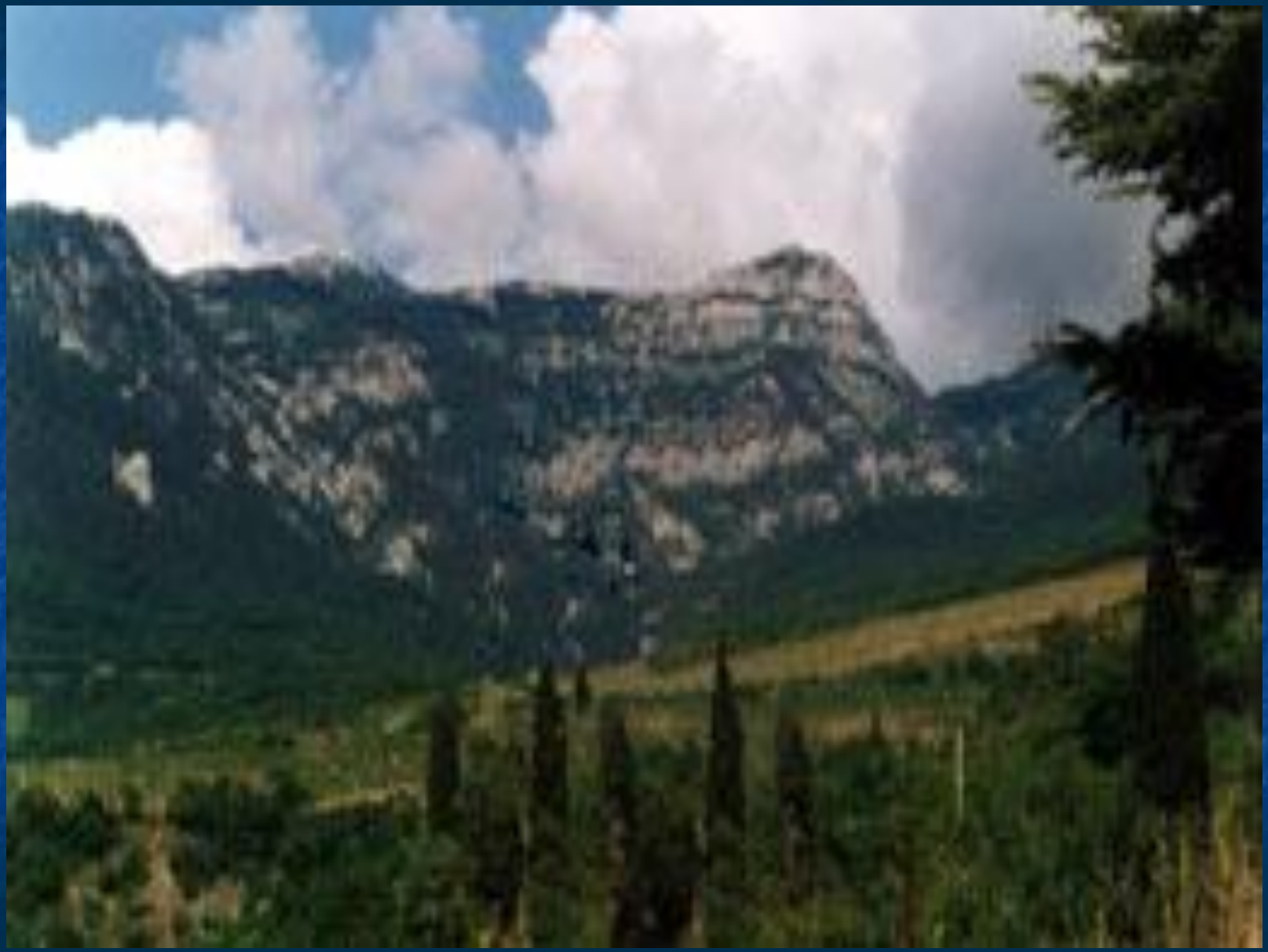

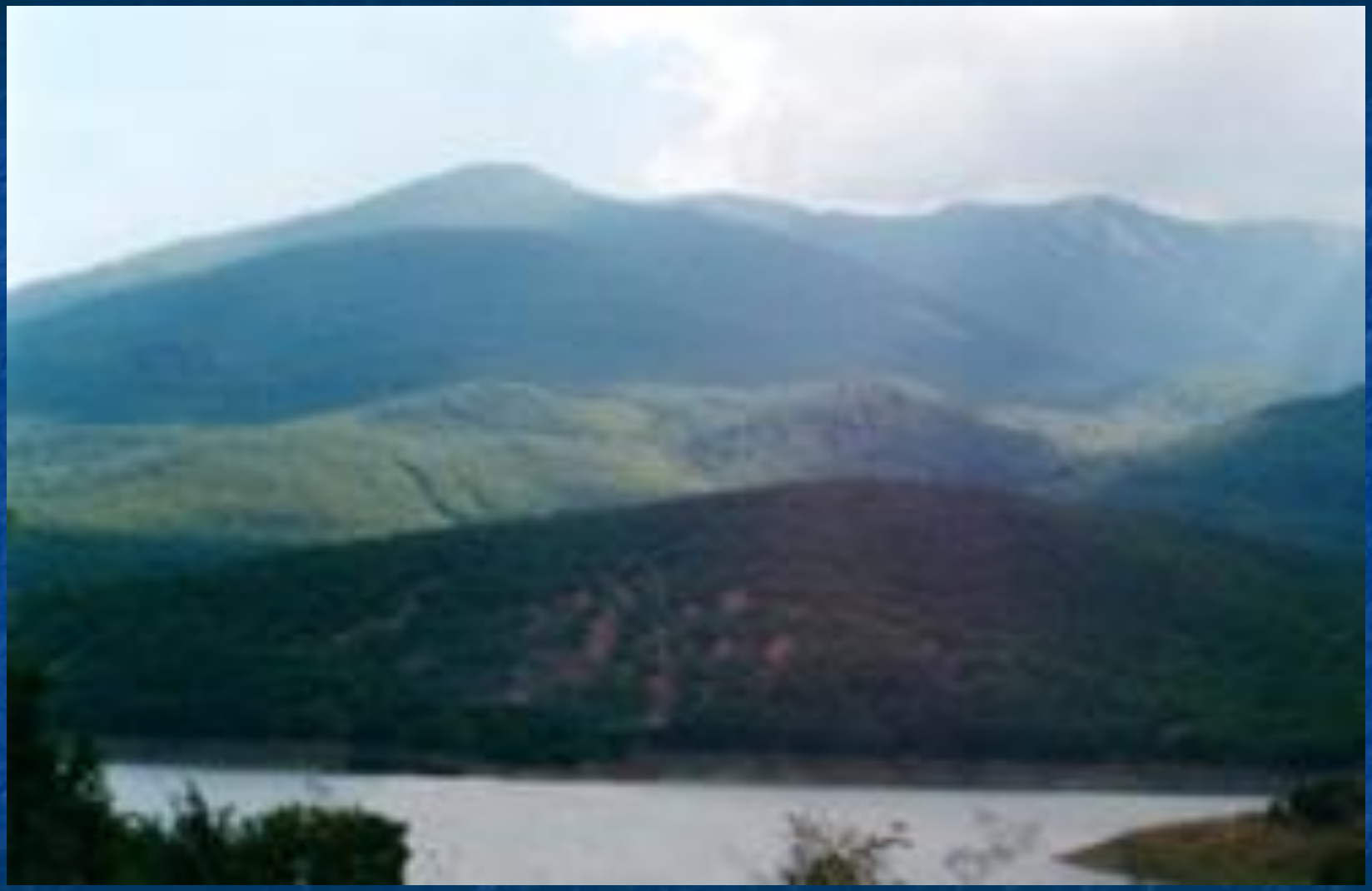

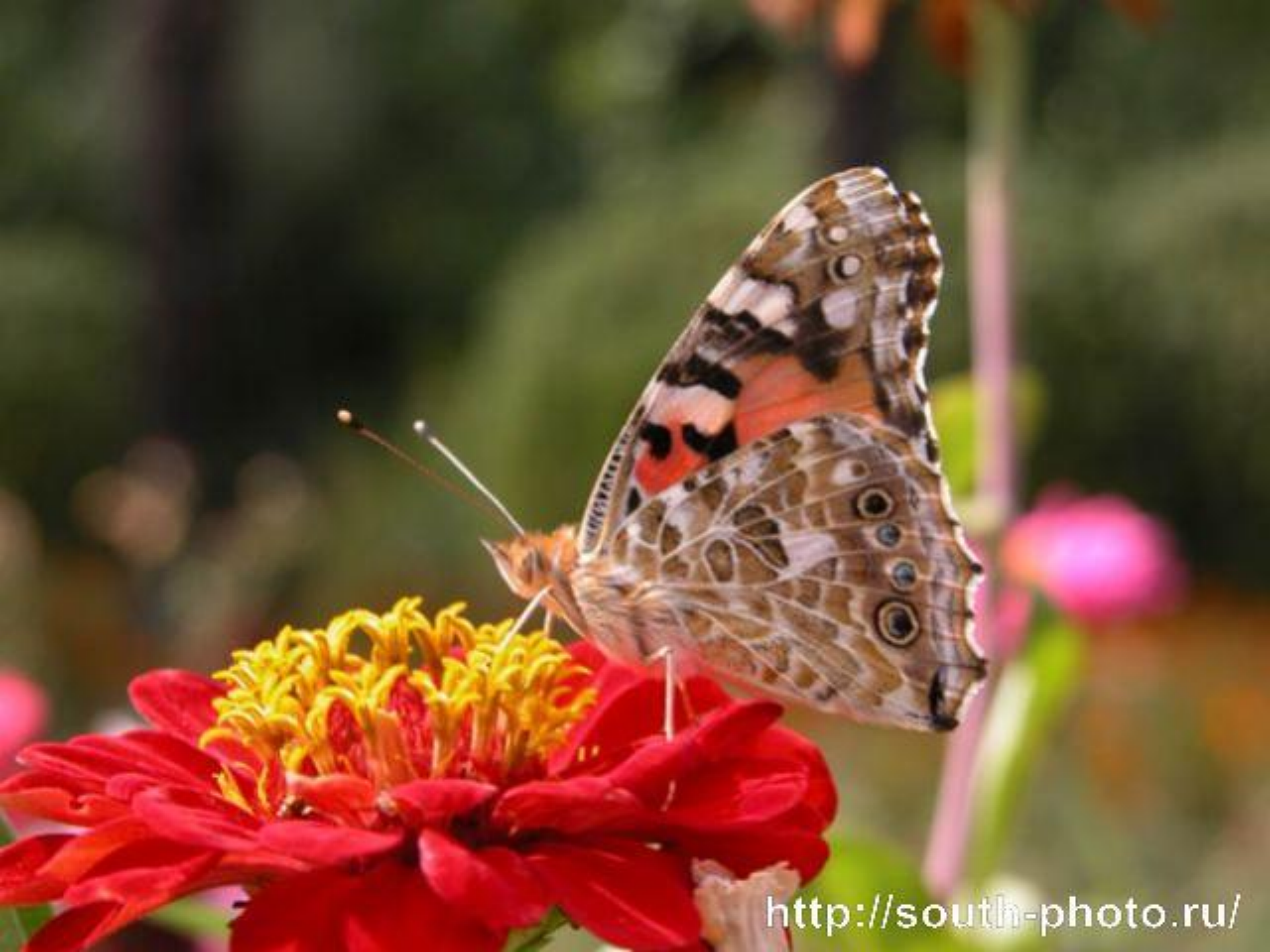
http://south-photo.ru/

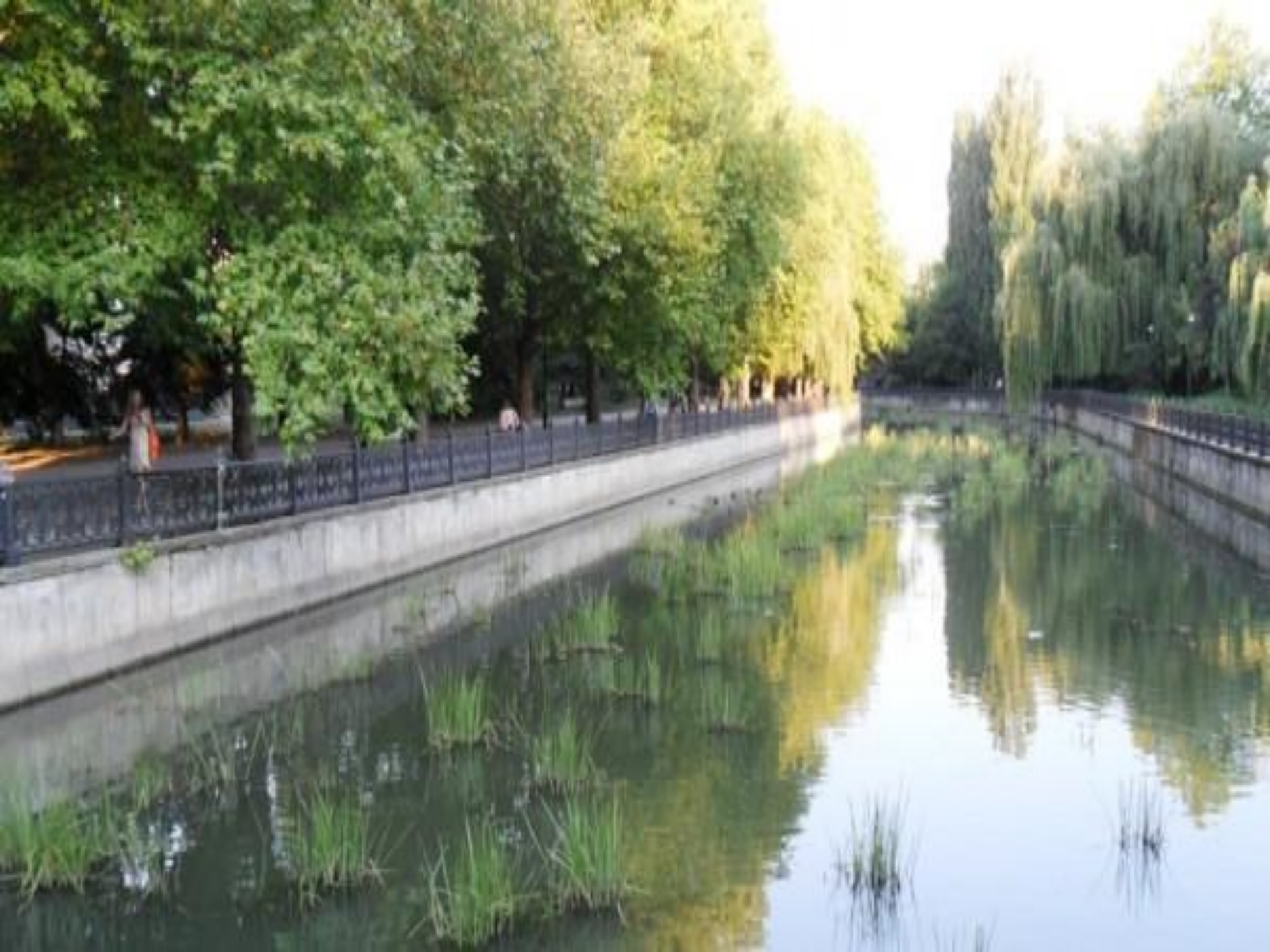

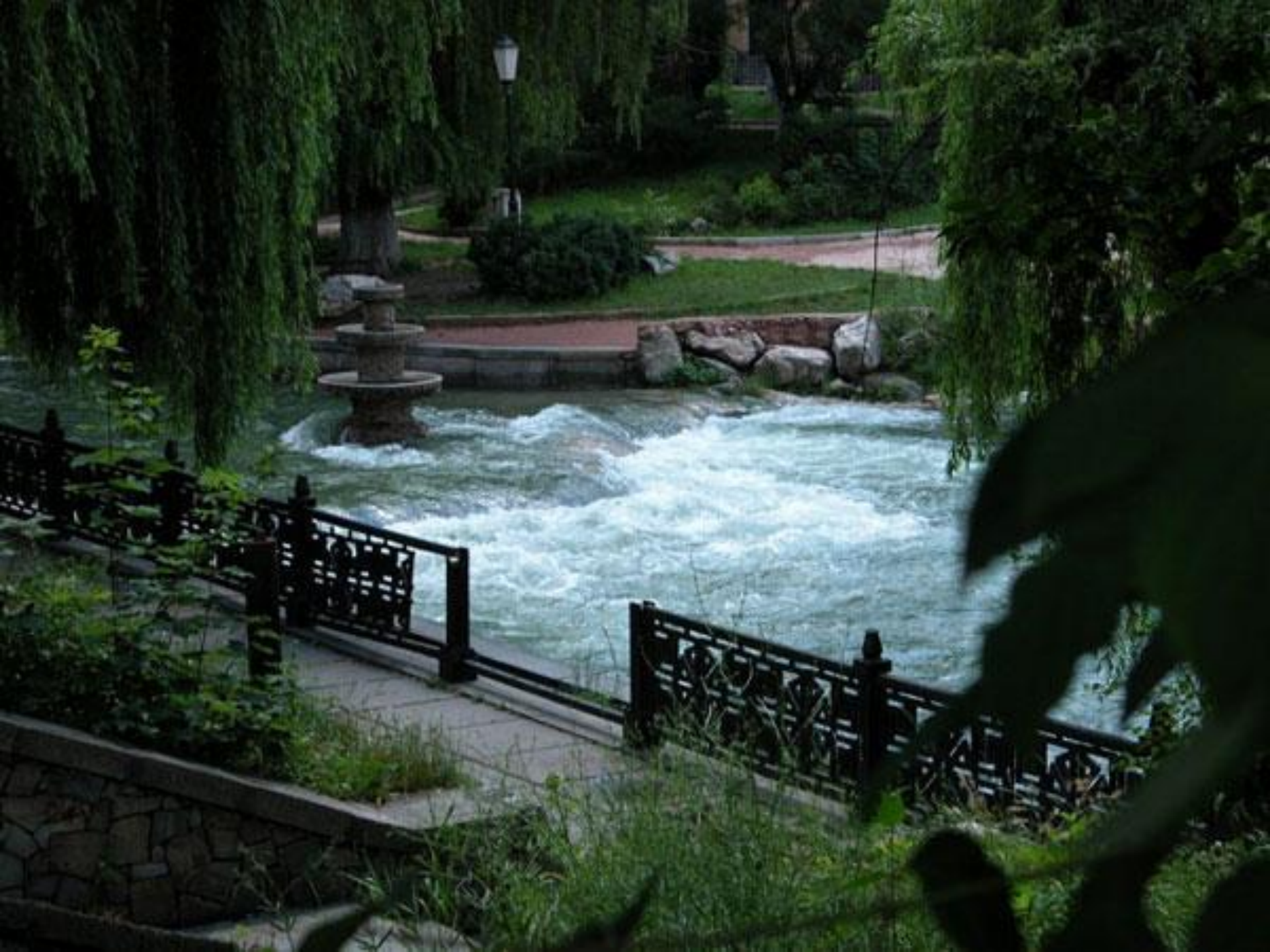

Никита собрал букет из 11 цветов. В нем было 5 васильков, 4 ромашки, а остальные фиалки.

Сколько фиалок было в букете?

Молодцы !

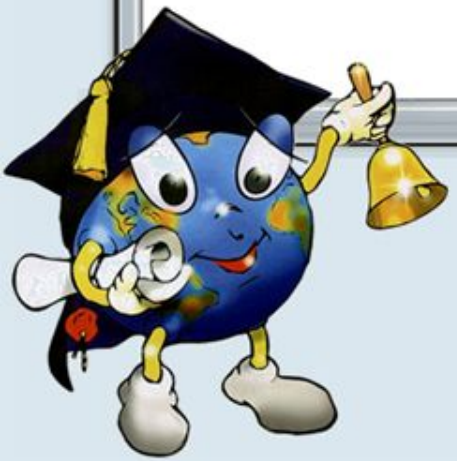

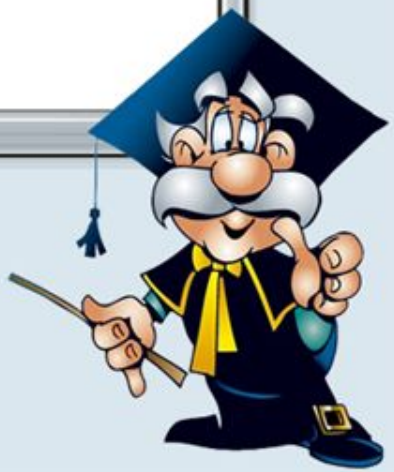