Презентация занятия по ФЭМП с использованием ИКТ в подготовительной группе на тему: «Путешествие в сказку цветик - семицветик»

Подготовила: Скотинюк О.Н.

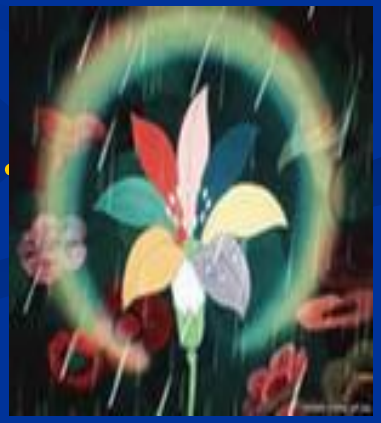

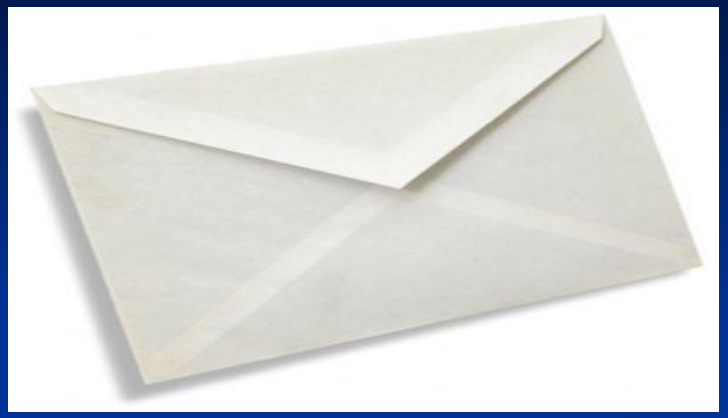

Кому: Детский сад «Ласточка»
подготовительной группе «Жемчужина»
От кого: Девочки Жени

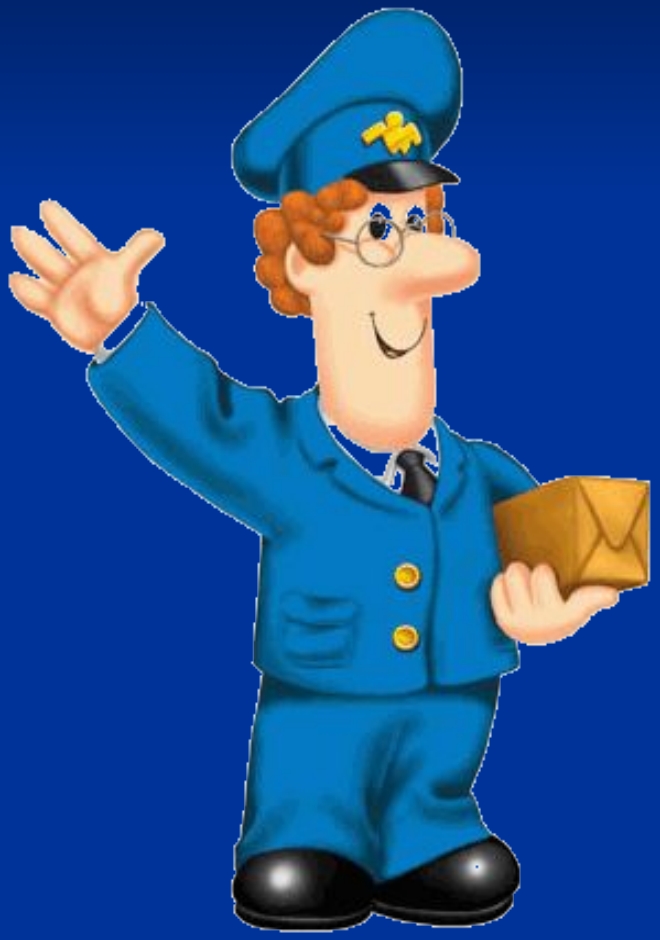

- «Здравствуйте, ребята! Это я, Женя из сказки «Цветик – семицветик». Я попала в беду: меня похитила Злая Фея, и унесла в свою заколдованную страну. Злая Фея не хочет отпускать меня домой. А для того, чтобы вернуться к своей маме, мне нужно выполнить семь заданий и собрать все лепестки волшебного цветка. Помогите мне справиться с заданиями и попасть обратно домой»

Первое задание: Д/и «Живая неделя»

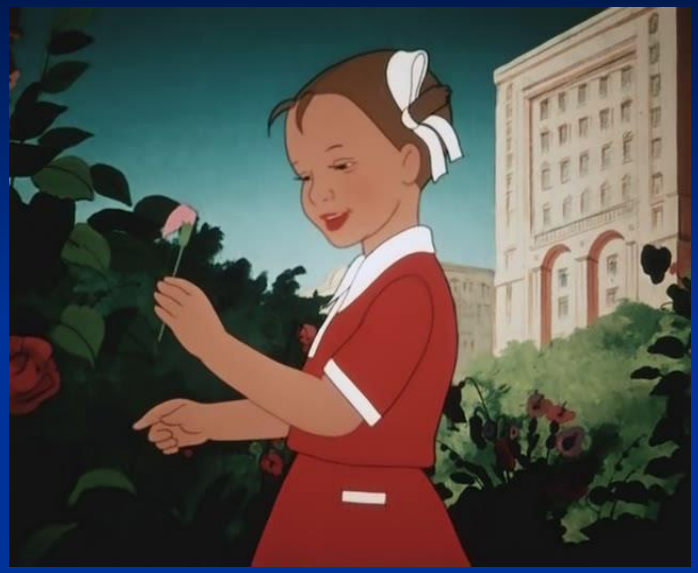

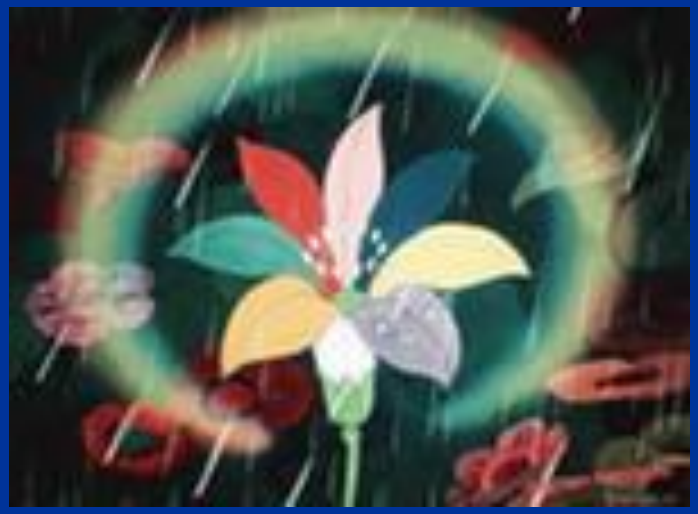

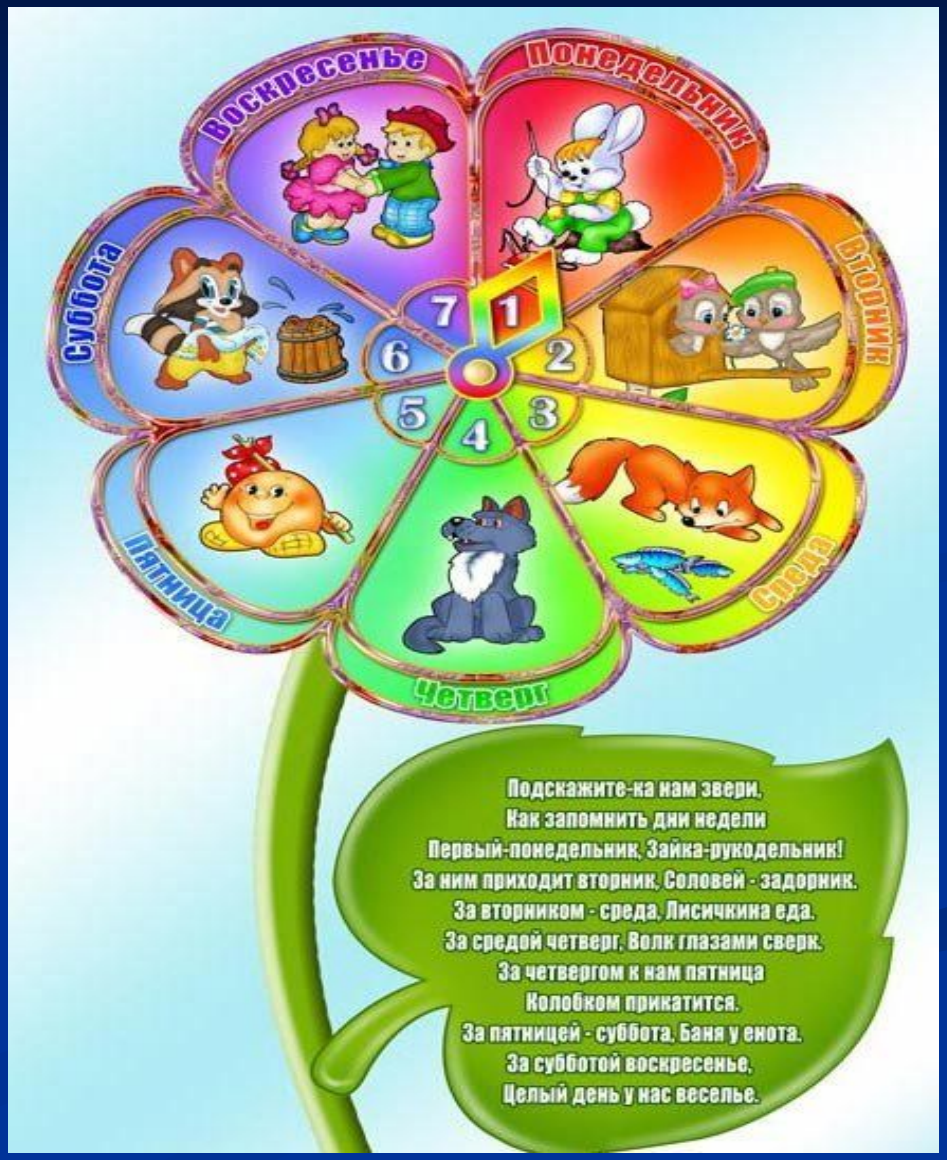

Второе задание: математическая разминка

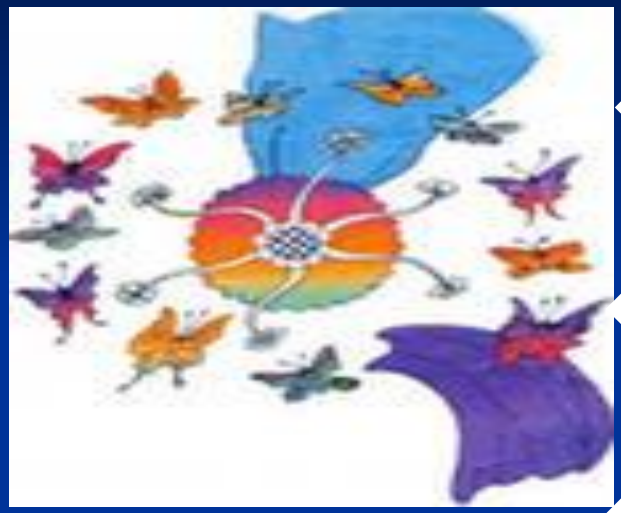

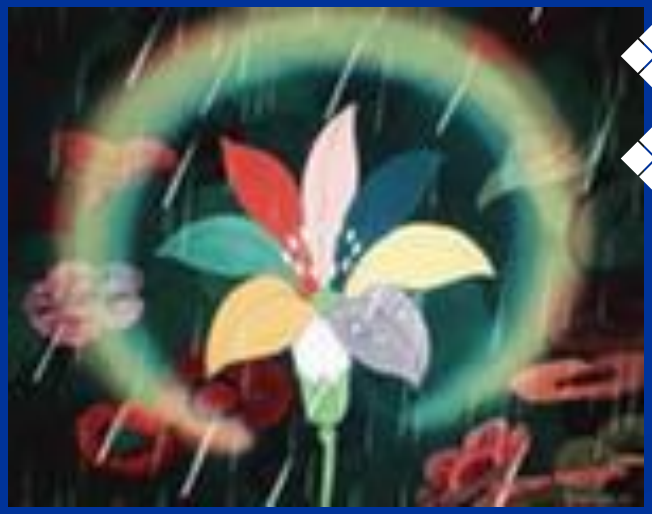

- Вспомните прямой счет от 1 до 20
- выложите цифры от 10 до 1
- посчитайте от 2 до 8,
- от 4 до 7,
- от 5 до 9

Третье задание: вспомни состав числа 7, засели домик

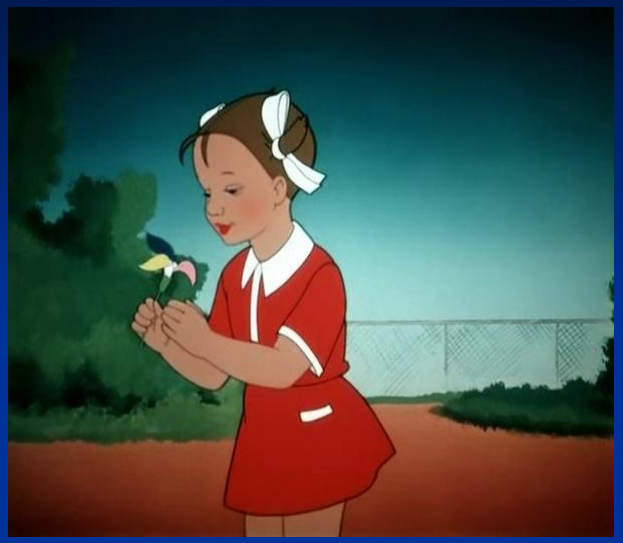

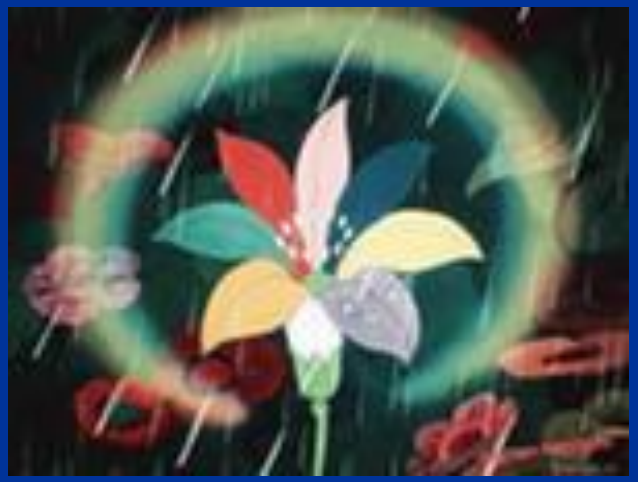

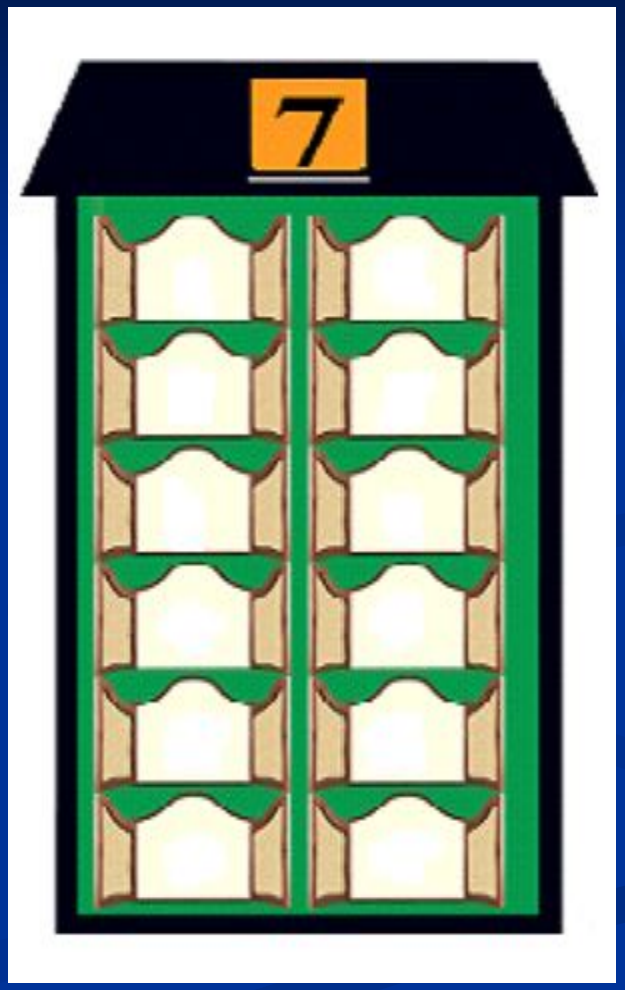

Физкультминутка

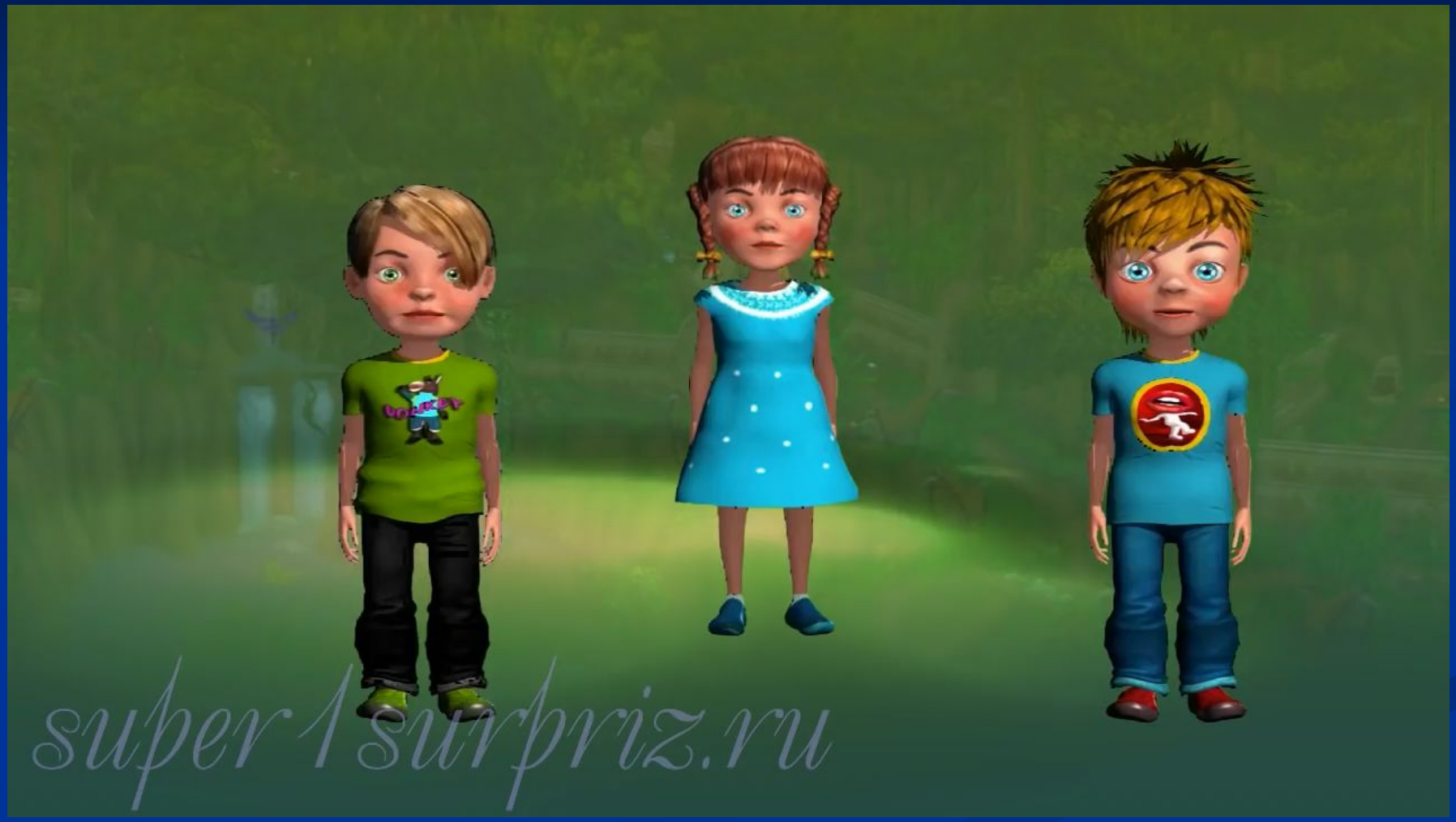

Четвертое задание: Составь и реши задачу.

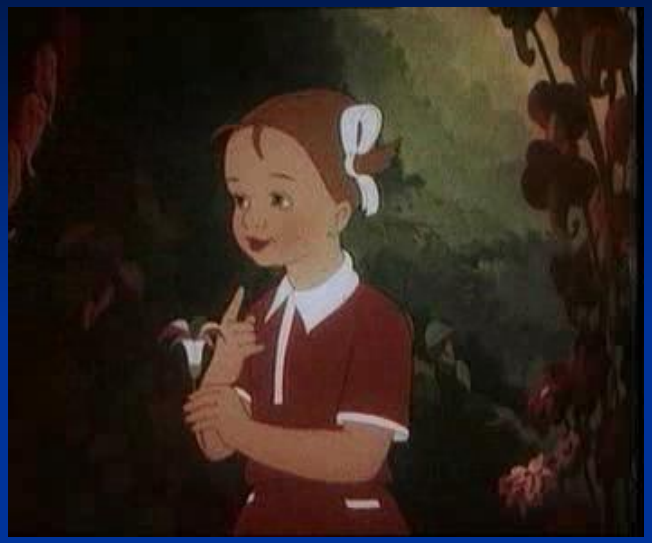

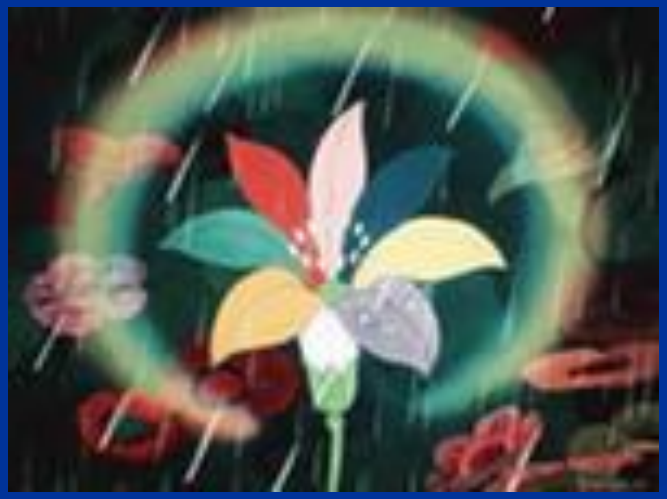

- Из скольких частей состоит задача?
- Придумай и реши задачу:

  2+3=?

  3+3=?

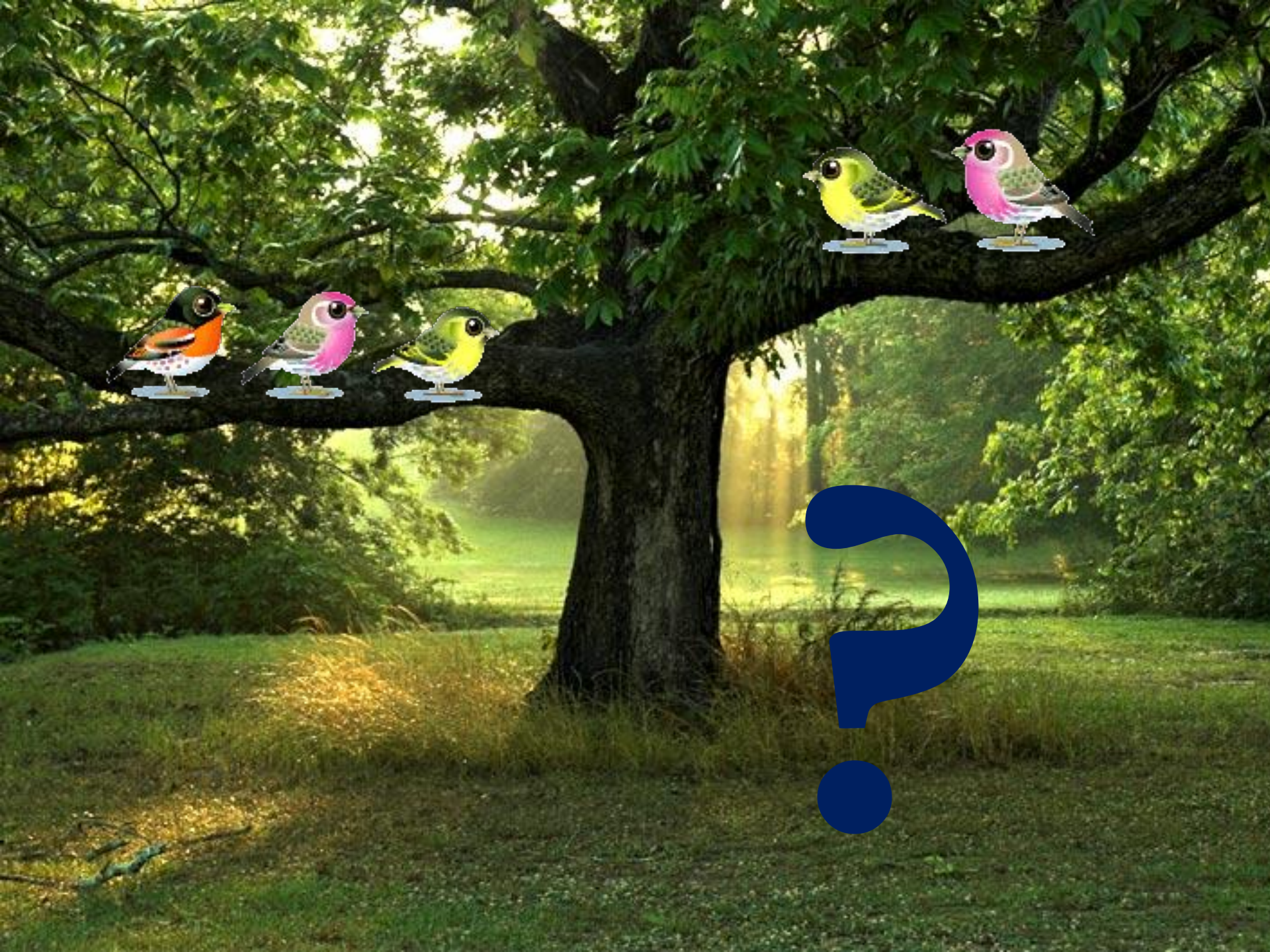

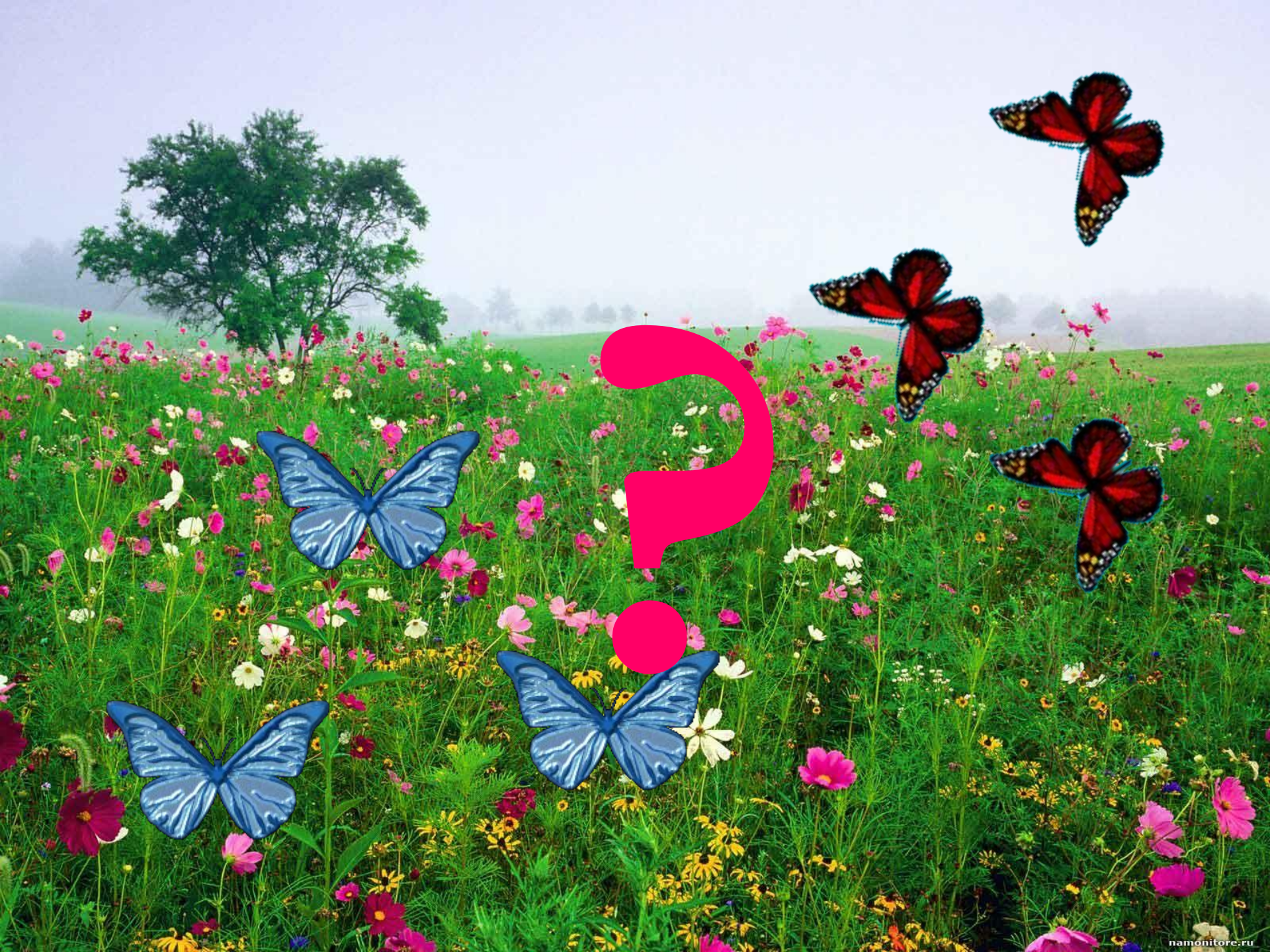
namonitore.ru

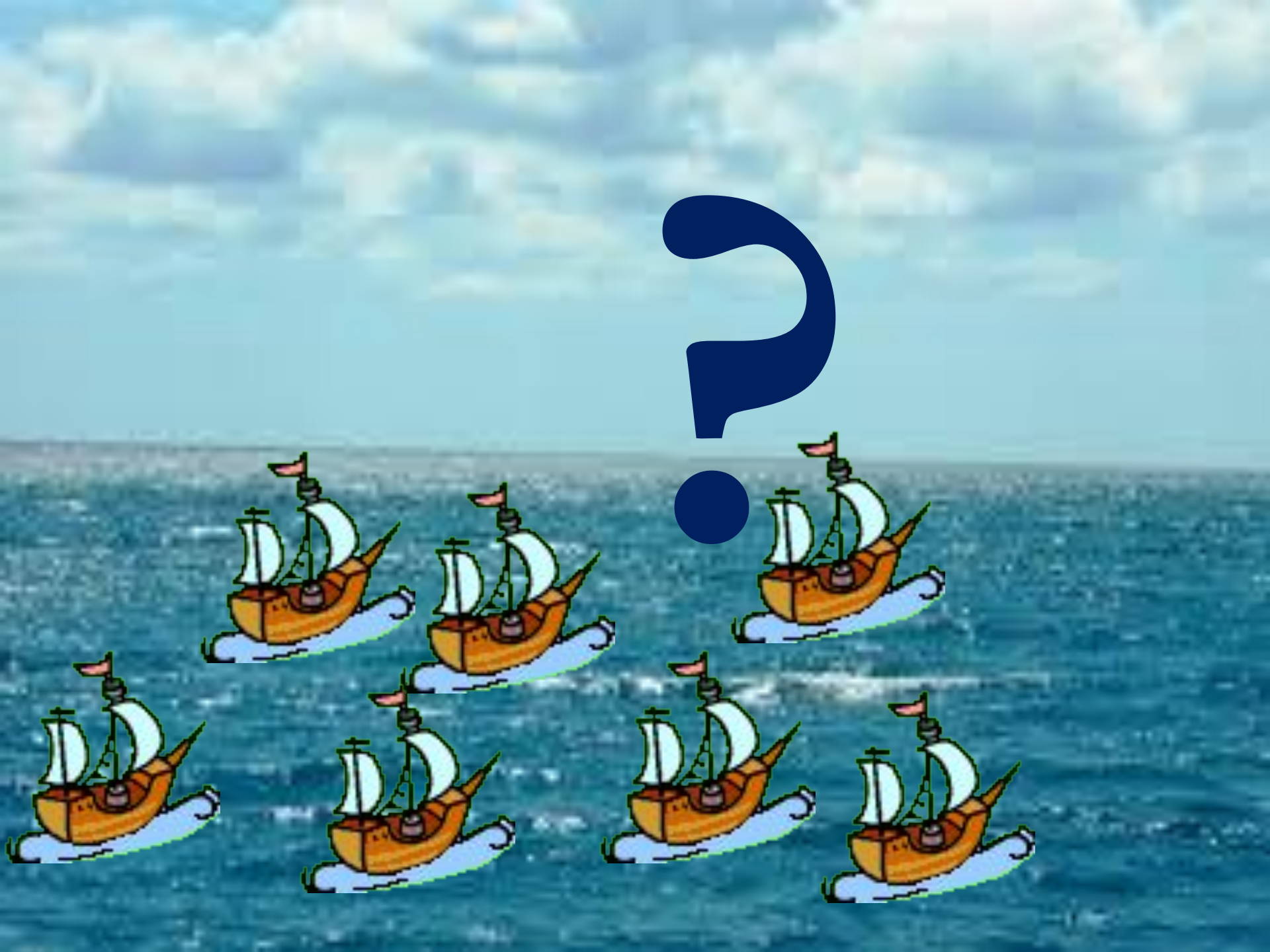

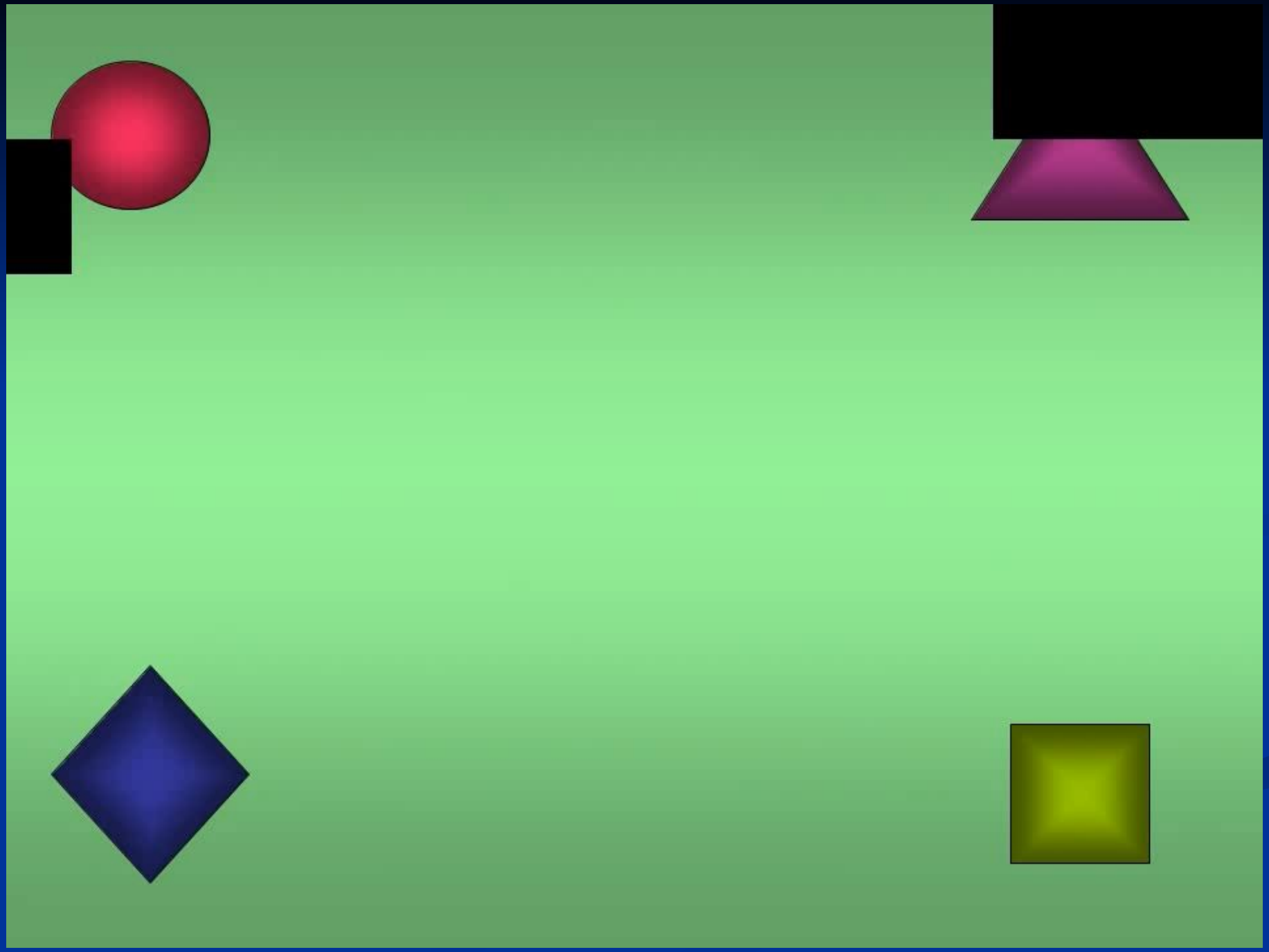

Пятое задание: ориентировка в пространстве.

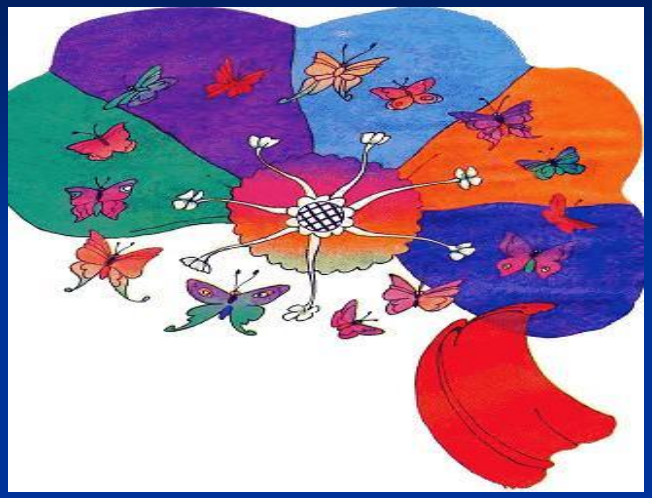

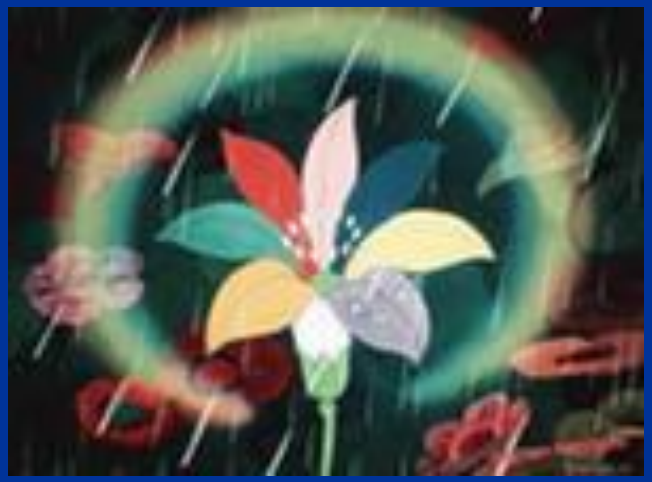

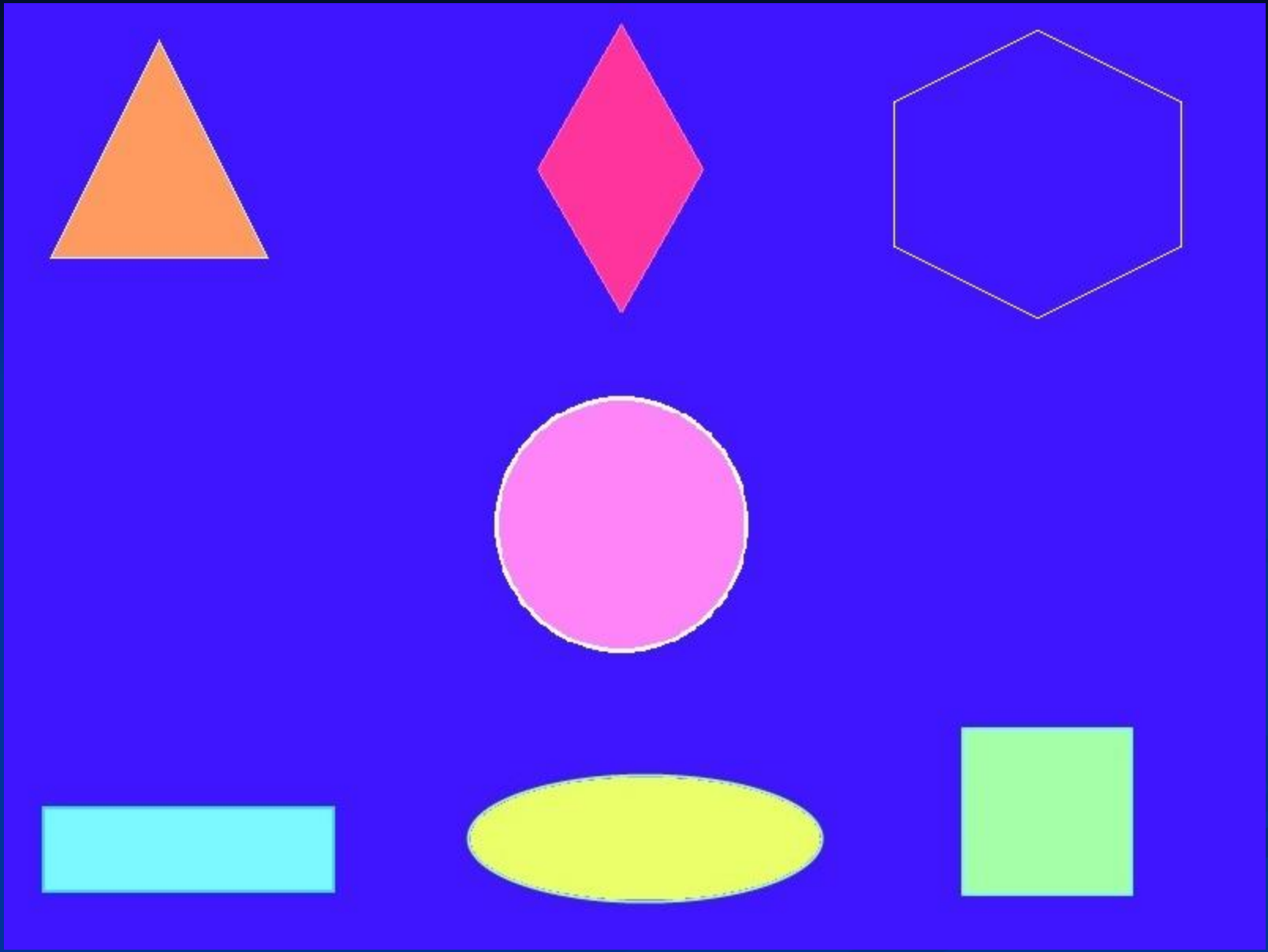

Расставь правильно геометрические фигуры:

1) Круг в середину;
2) Поставьте треугольник в верхний левый угол;
3) Квадрат в нижний правый угол;
4) Прямоугольник в нижний левый угол;
5) Многоугольник в верхний правый угол;
6) Овал между прямоугольником квадратом;
7) Ромб между треугольником и многоугольником.

Шестое задание: Выполни графический диктант.

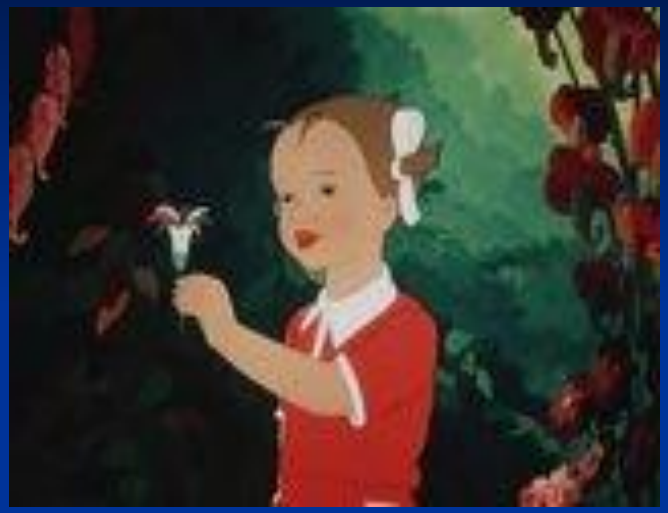

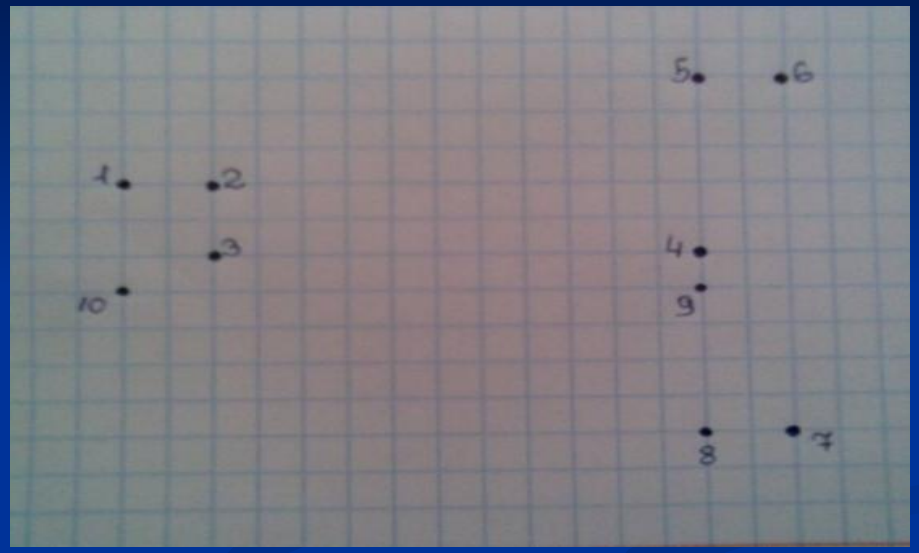

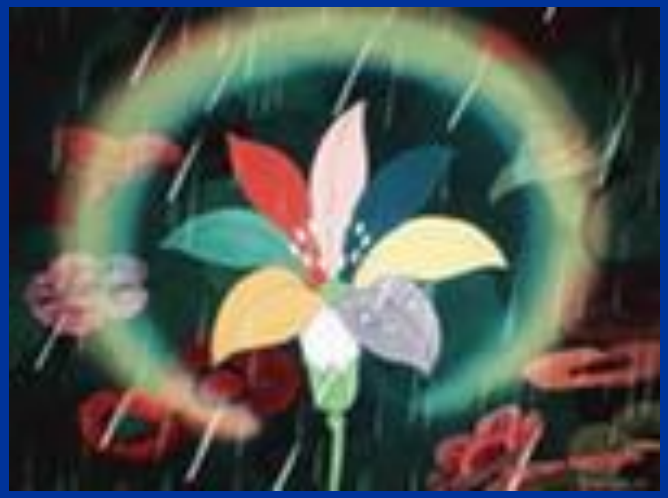

Соединить цифры от1 до 10.

Соединить цифру 10 с цифрой 1

Ключ

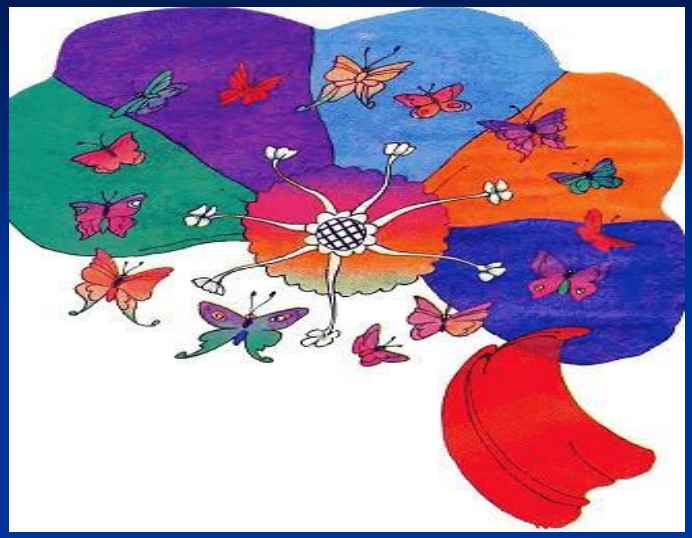

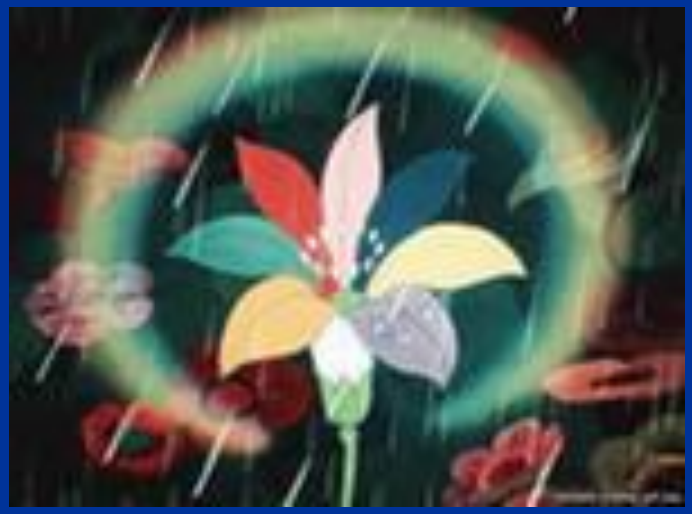

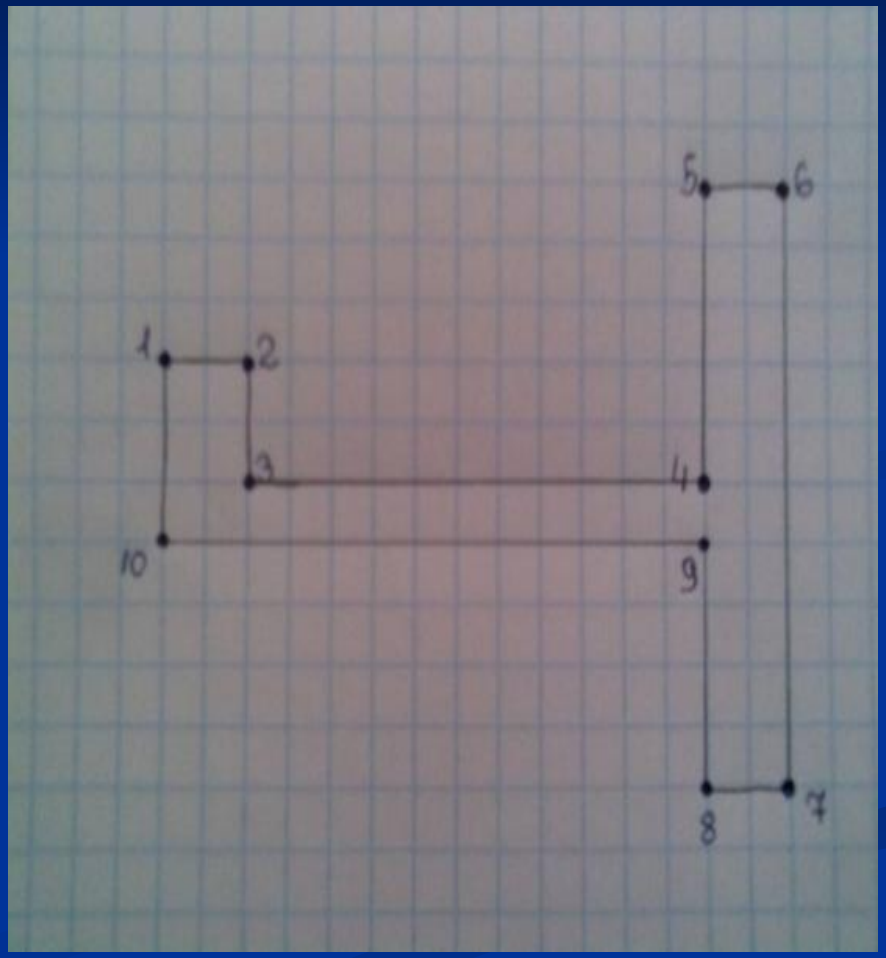

Сундучок

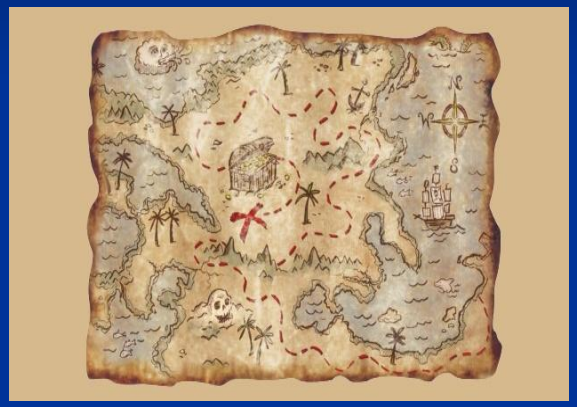

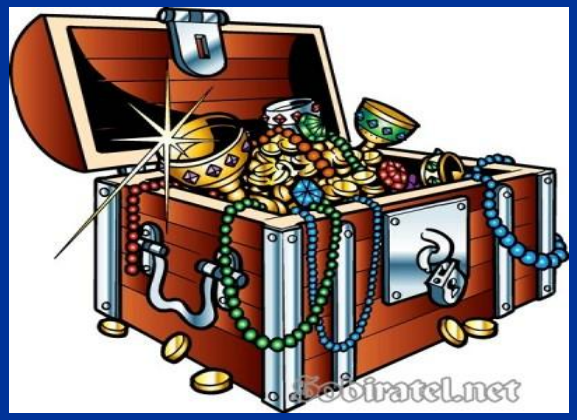

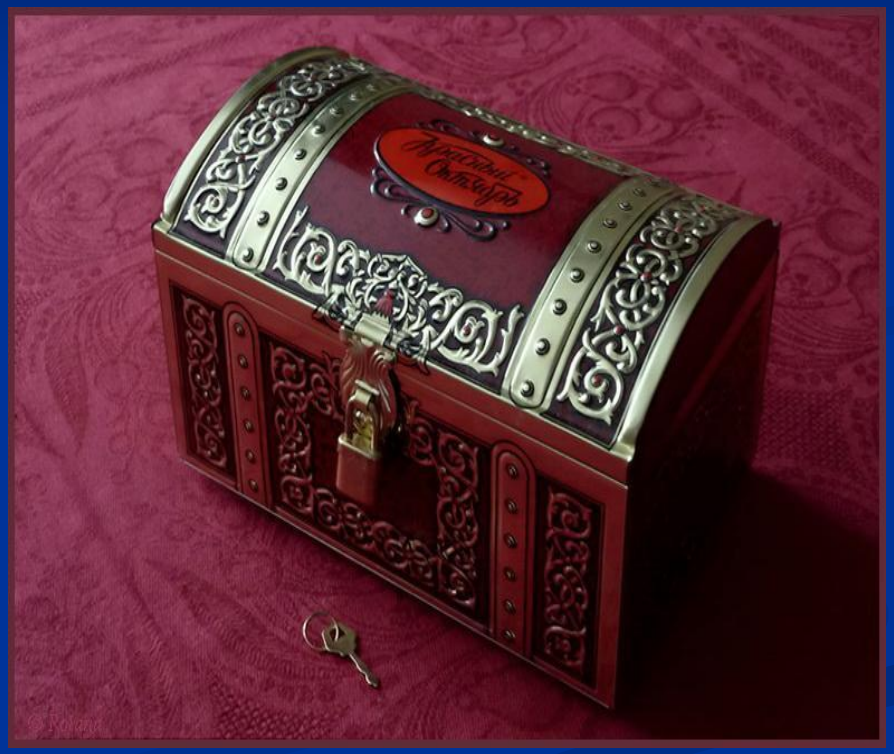

Сундучок находится…

Подсказка смотри карту

План-схема

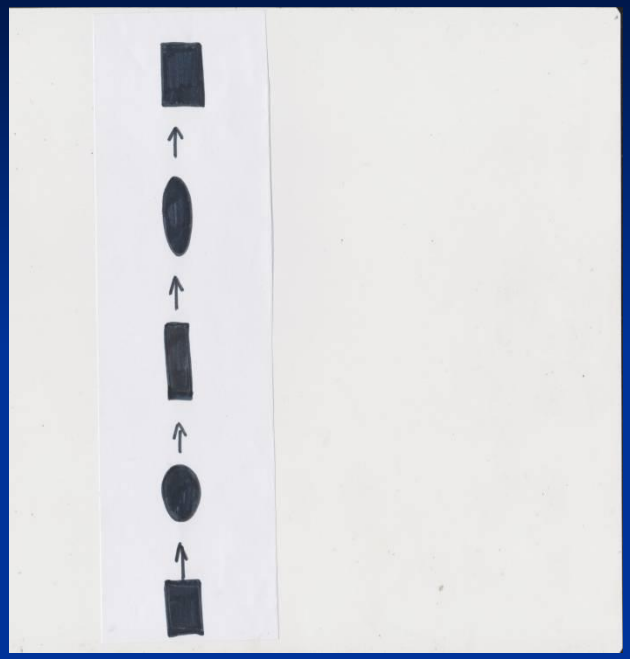

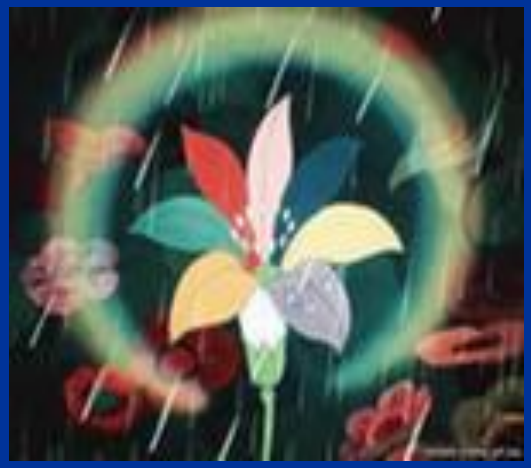

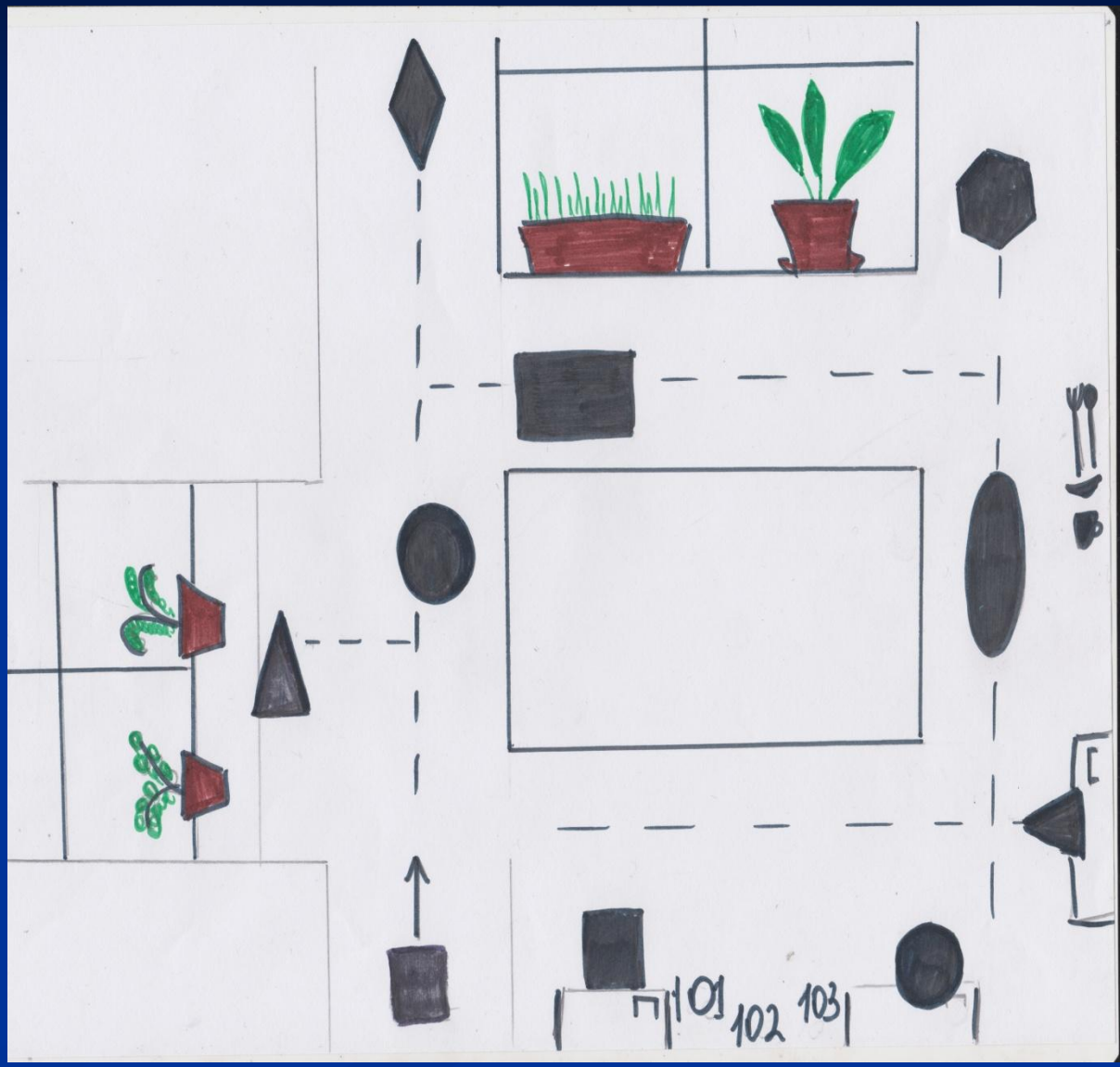

Вспомни волшебные слова вместе с Женей…

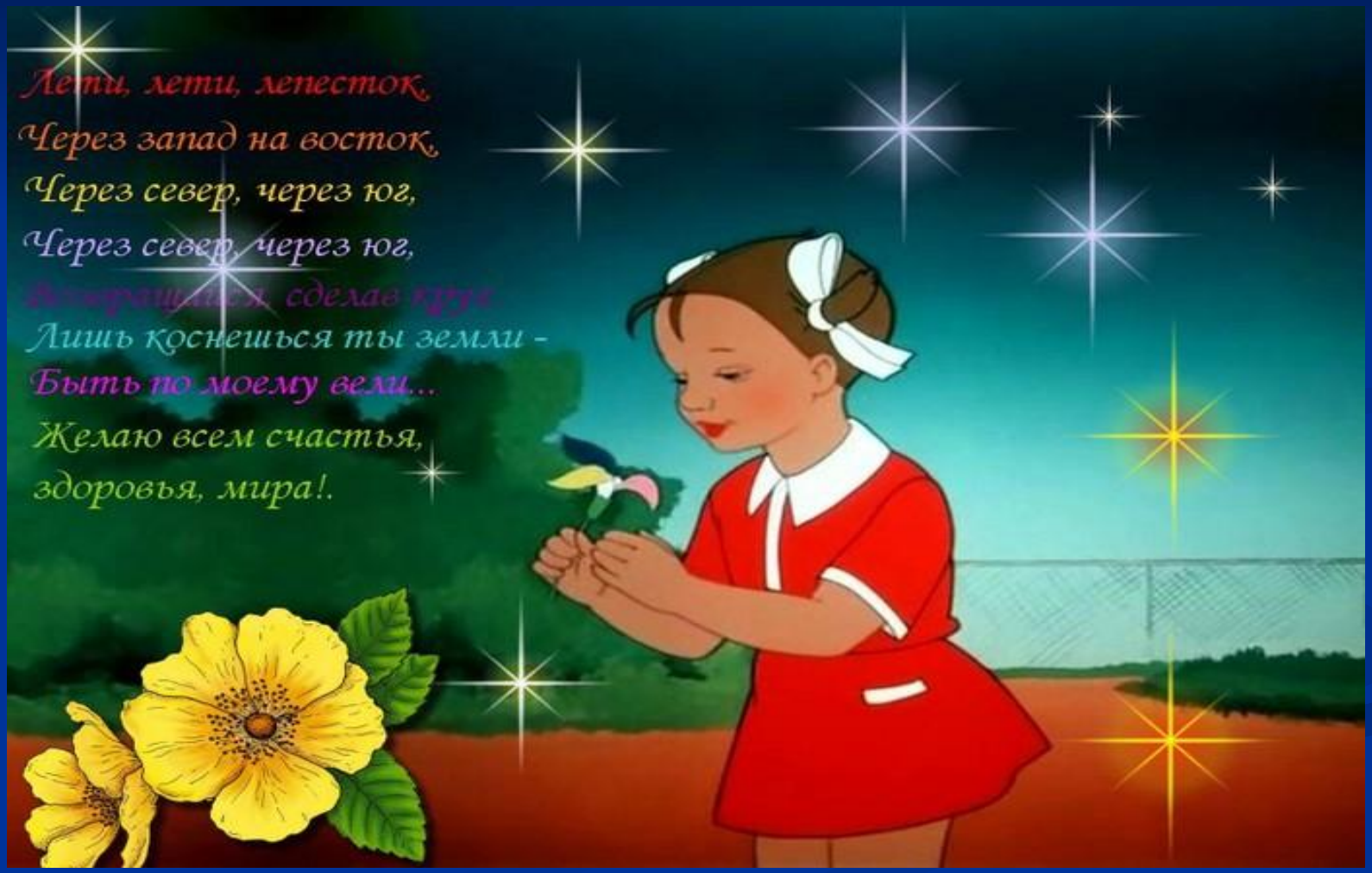

До новых встреч!