Математика

Автор : Ласкина Татьяна Васильевна
учитель начальных классов
МКОУ СОШ №16
п. Рогатая Балка
2015

elenaranko.ucoz.ru

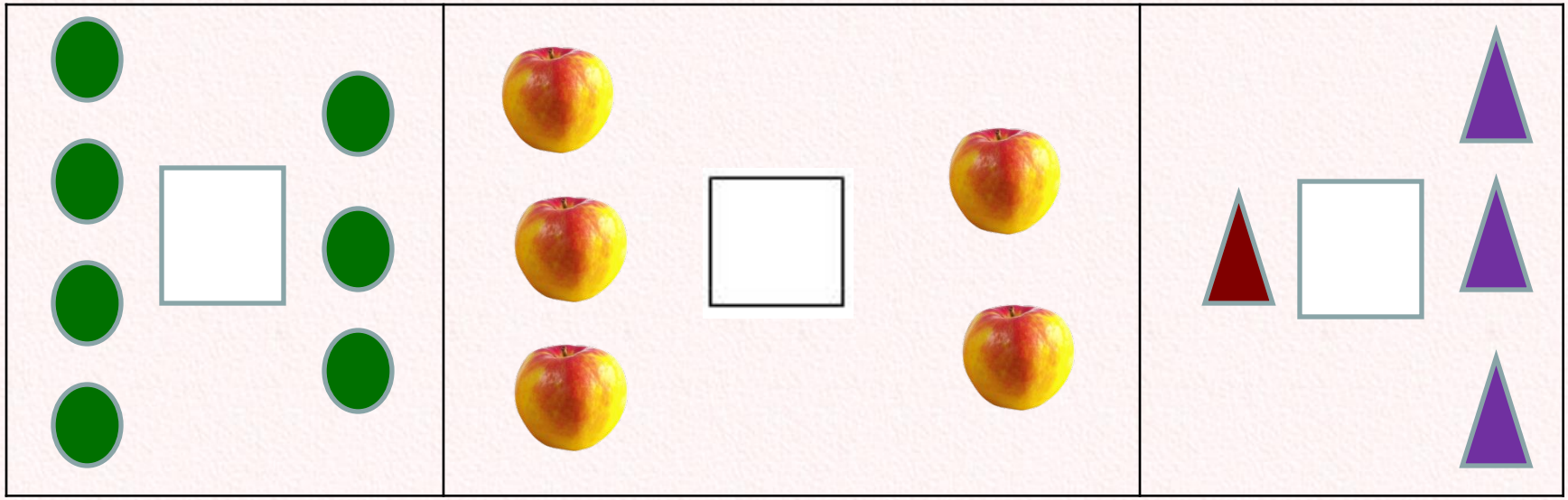

Сравните и поставьте знаки >, < или =.

elenaranko.ucoz.ru

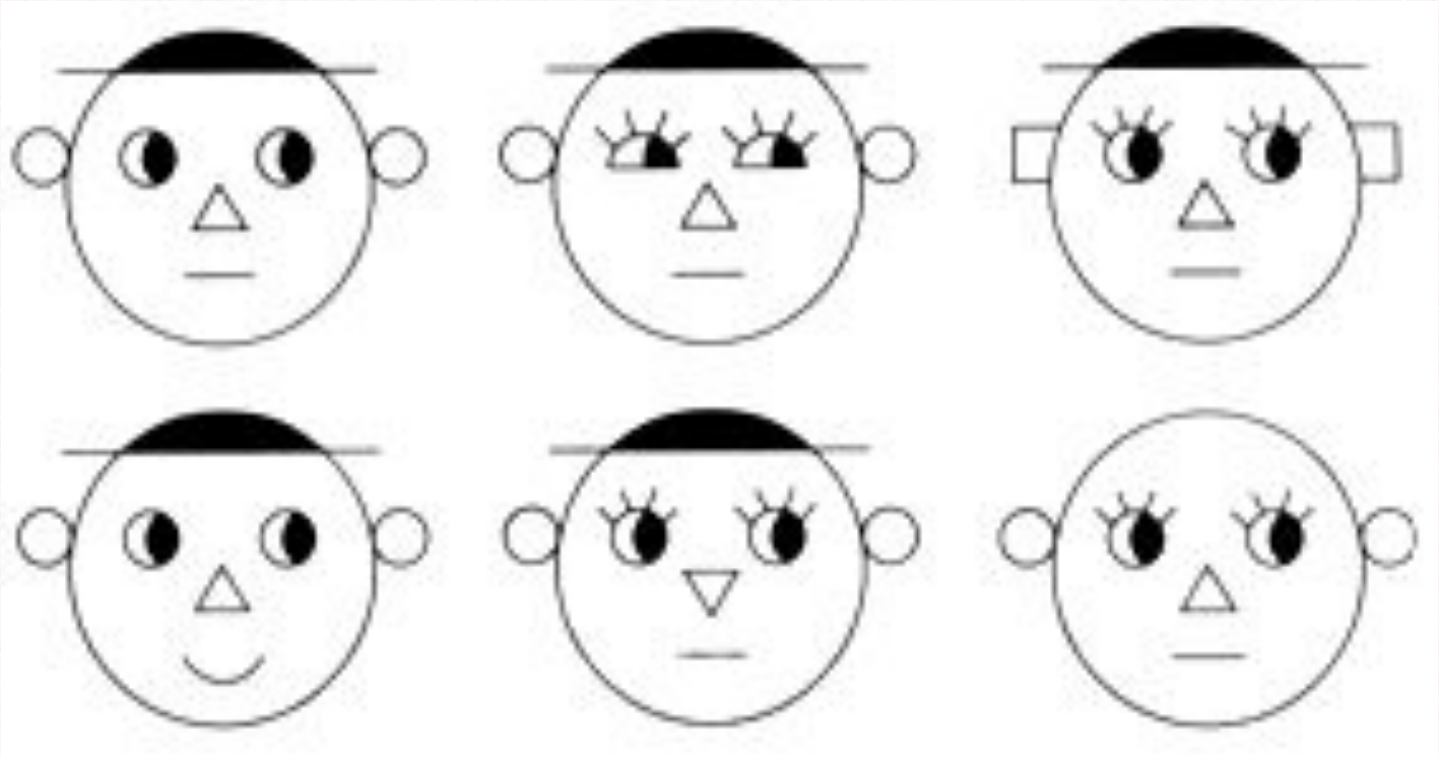

– Отметьте «лишний» рисунок.

elenaranko.ucoz.ru

Найди два одинаковых зонтика

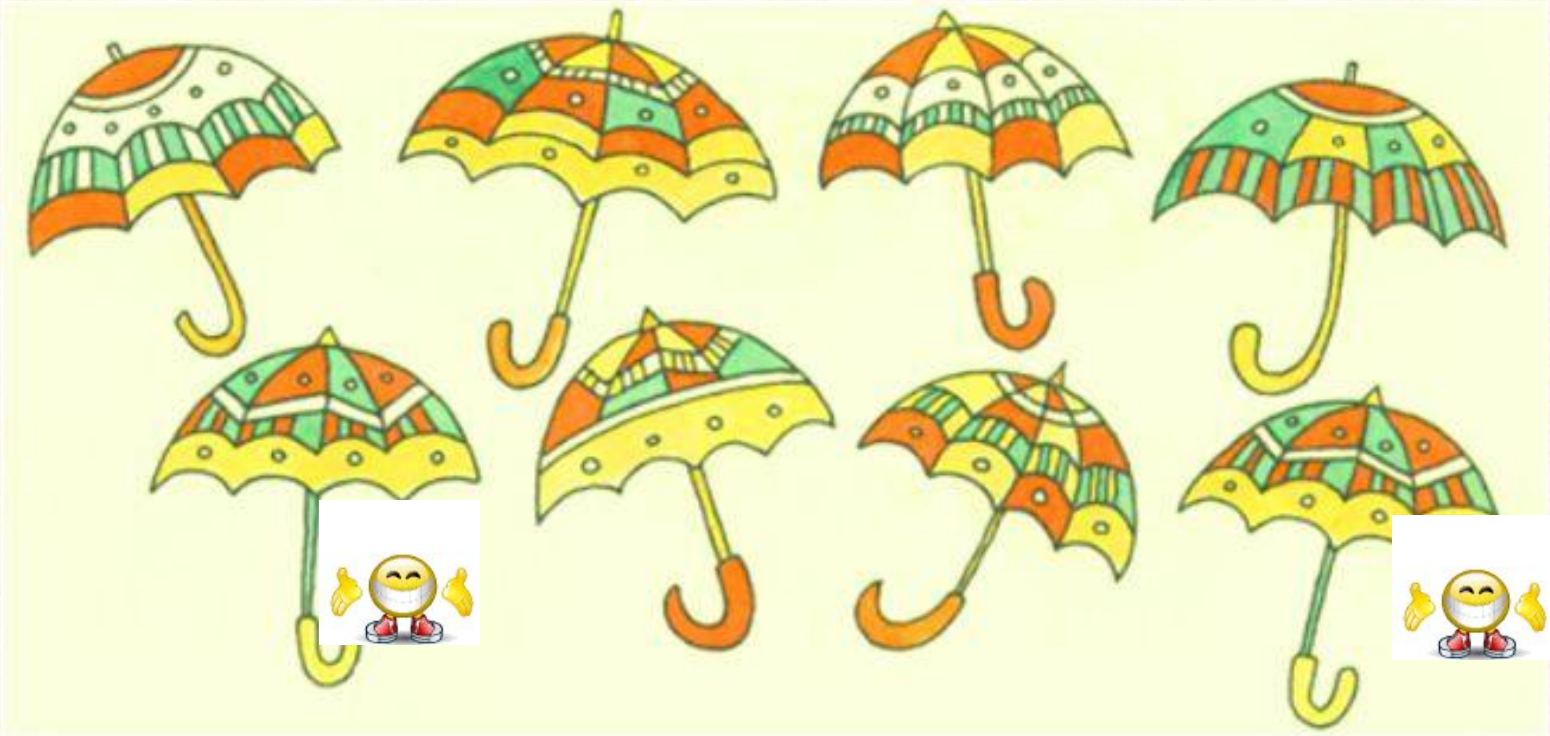

elenaranko.ucoz.ru

Найди в каждом ряду два одинаковых предмета

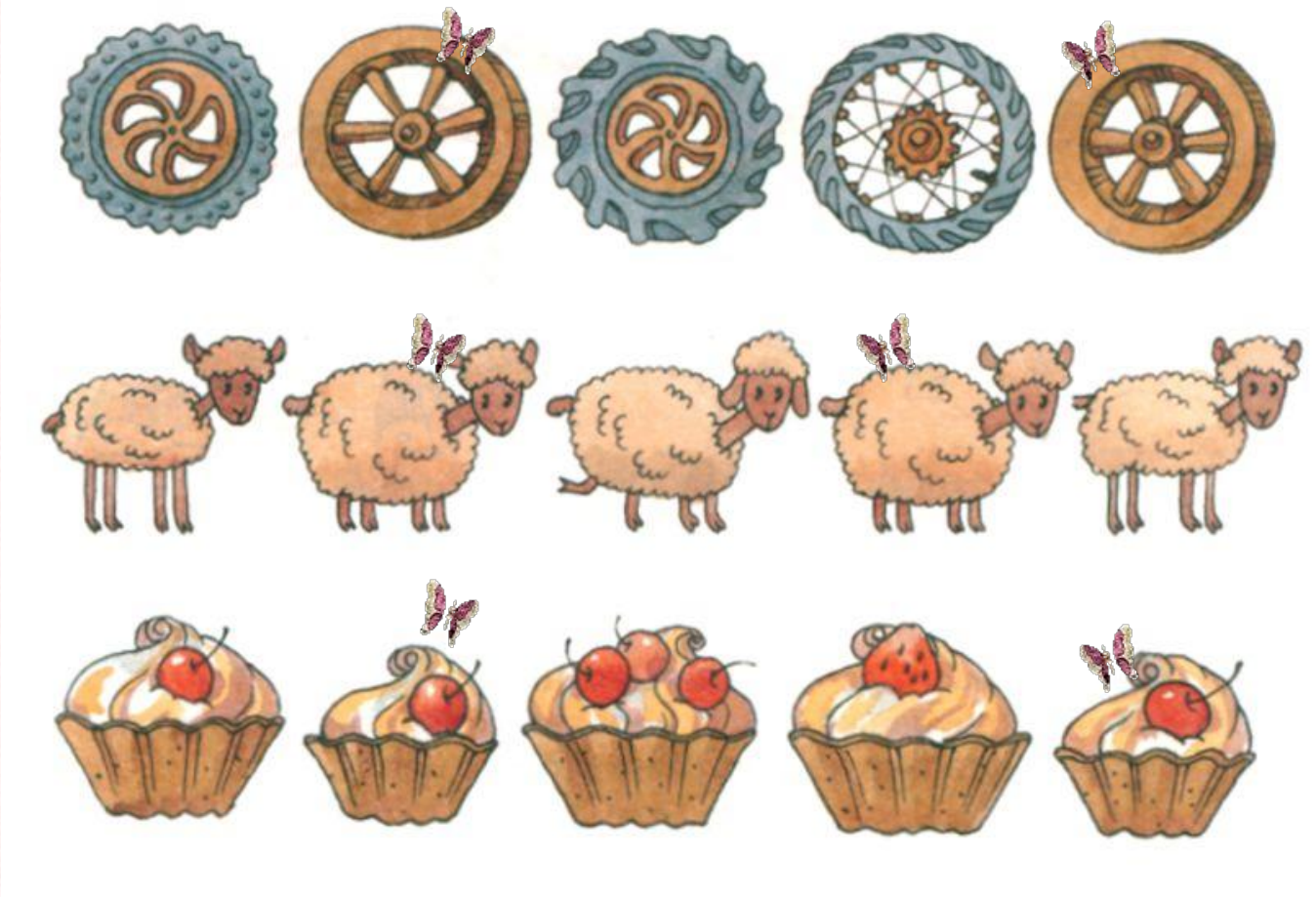

elenaranko.ucoz.ru

Как ты думаешь, какой признак объединяет предметы в каждой группе?

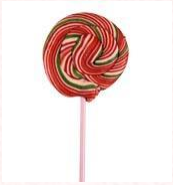

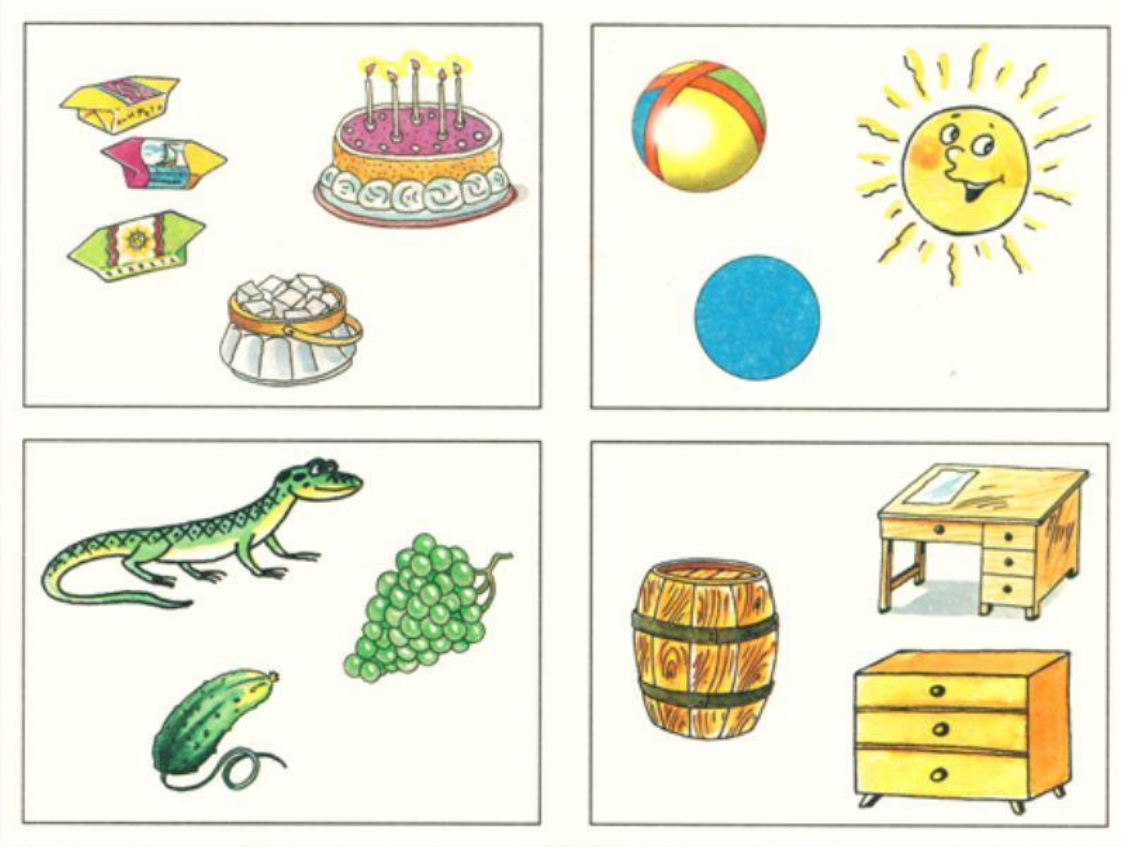

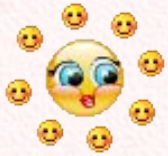

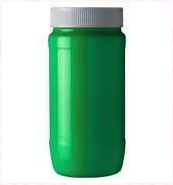

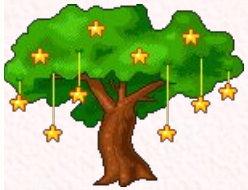

elenaranko.ucoz.ru

Найди у каждого кораблика деталь, отличающую его от других

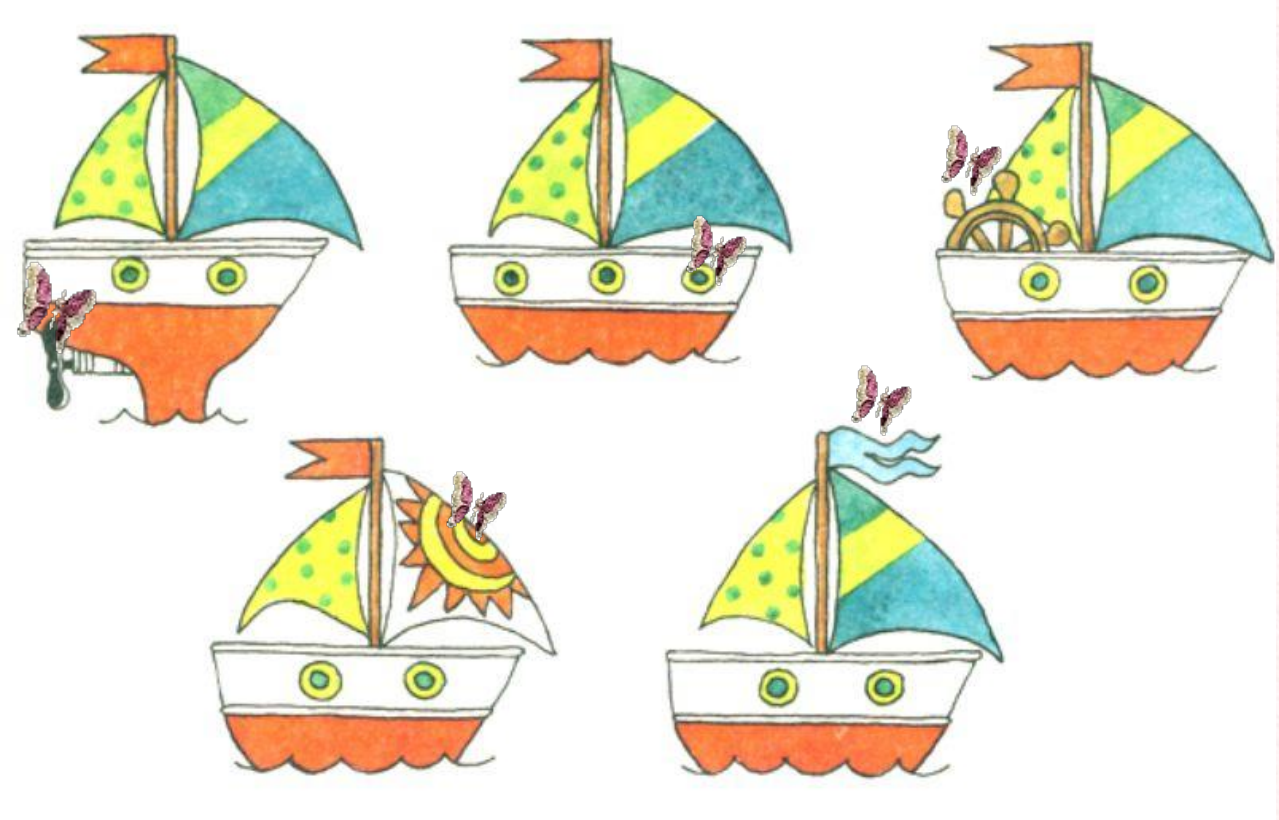

elenaranko.ucoz.ru

Назови каждую группу предметов одним словом

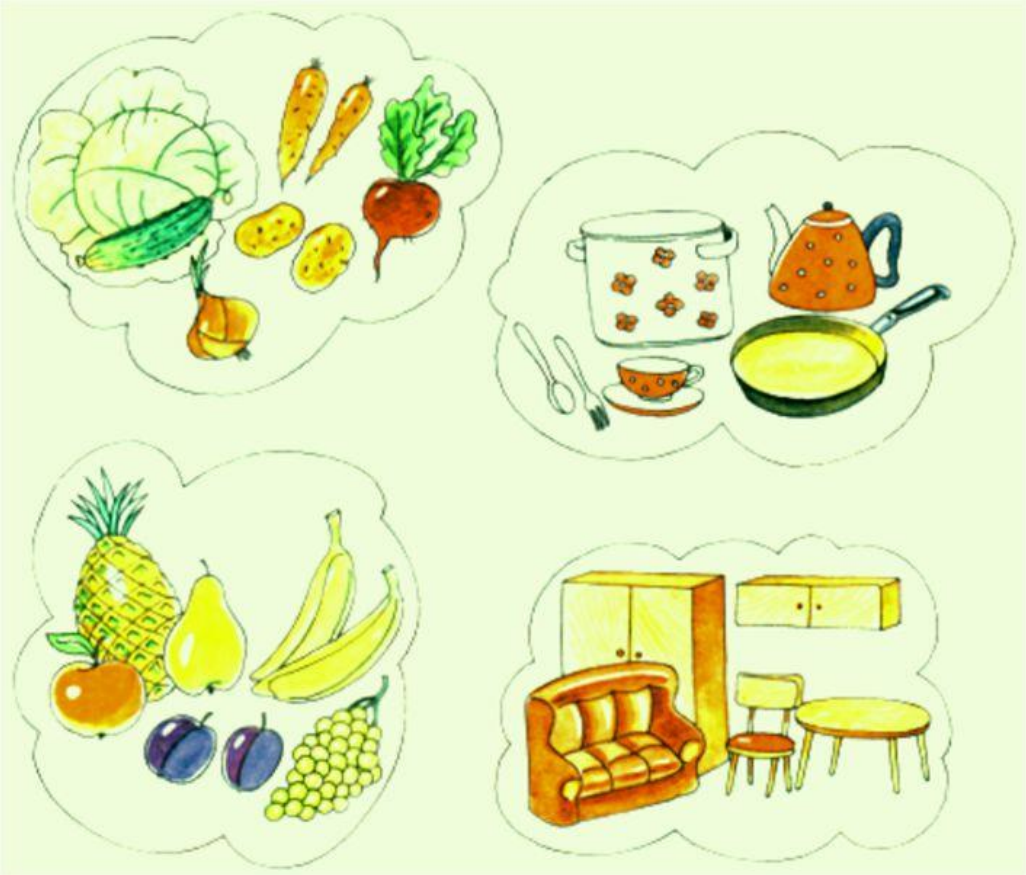

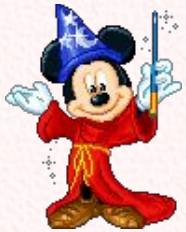

elenaranko.ucoz.ru

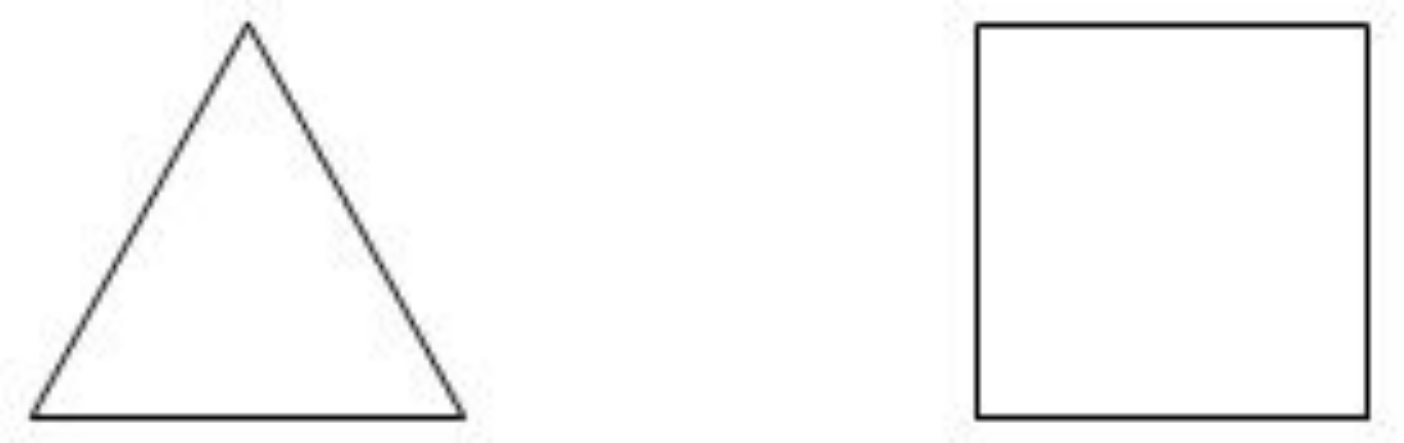

– Зеленым карандашом обведите стороны фигур,
а желтым отметьте вершины.

elenaranko.ucoz.ru

Отгадайте загадки:

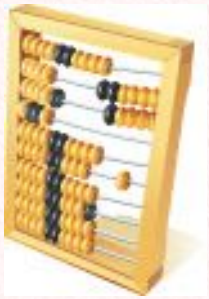

Он визжит, пищит, кричит,
Маме с папой он дерзит.
С розоватым пятачком,
Хвост закручен крендельком.

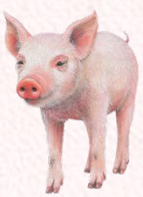

На лесенке-стремянке
Развешаны баранки.
Щелк да щелк – пять да пять.
Так мы учимся считать.

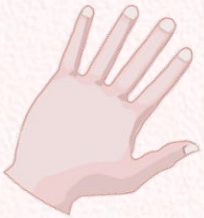

Пятерка братьев неразлучна.
Им вместе никогда не скучно.
Они работают пером,
Пилою, ложкой, топором.

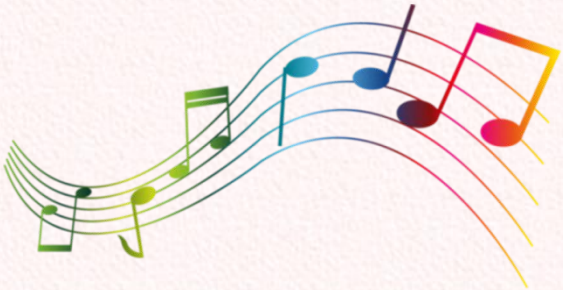

На пяти проводах
Отдыхает стая птах.

elenaranko.ucoz.ru

Число и цифра 5

УМК «Перспективная начальная школа»
Учитель начальных классов Лопатина Л.В.

MyShared

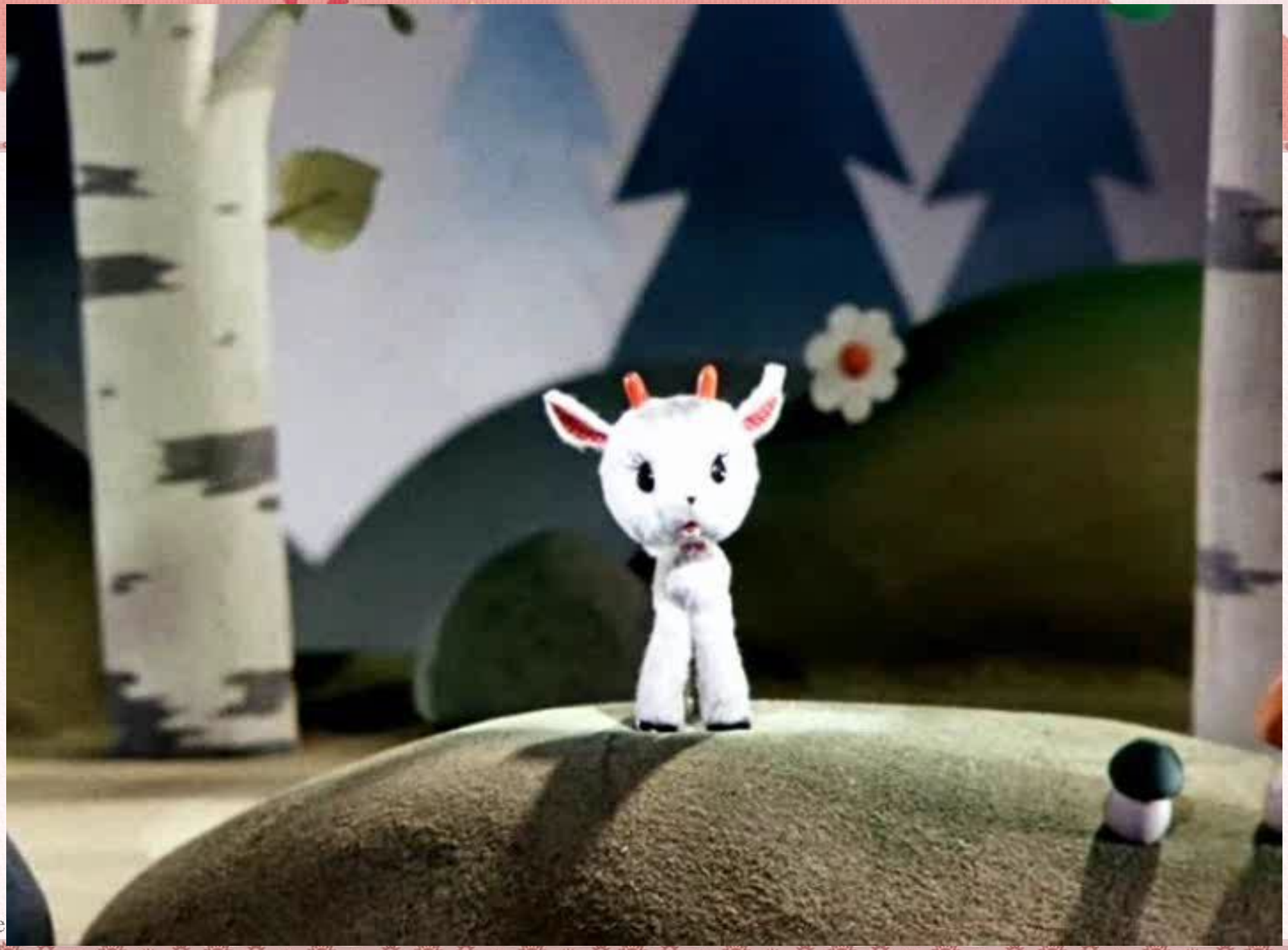

Назови число предметов на каждой карточке.

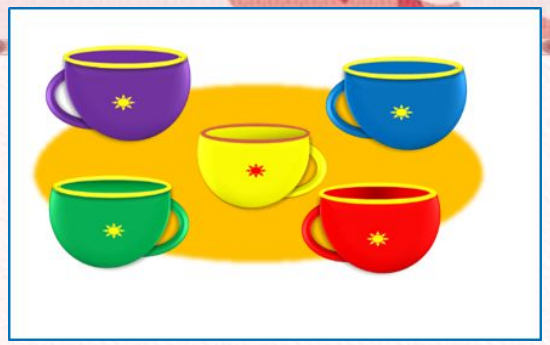

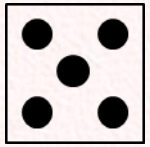

ПЯТЬ

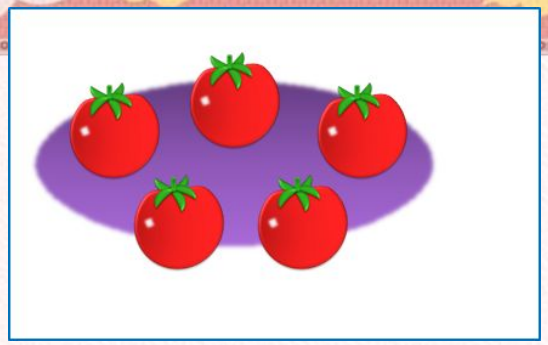

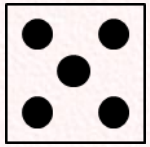

ПЯТЬ

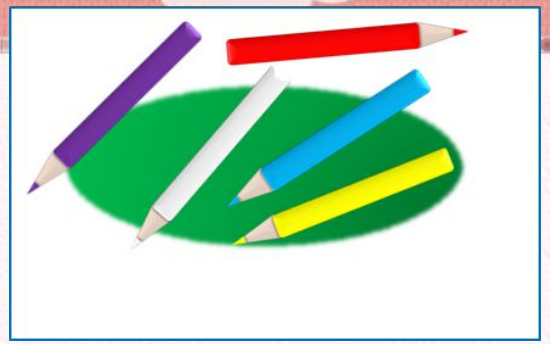

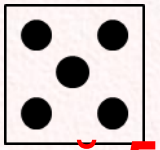

ПЯТЬ

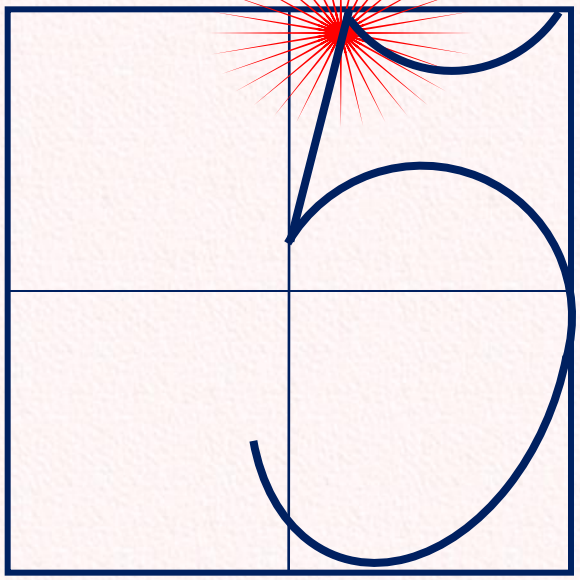

Число пять записывают знаком - цифрой 5.

elenaranko.ucoz.ru

ПЯТЬ

5

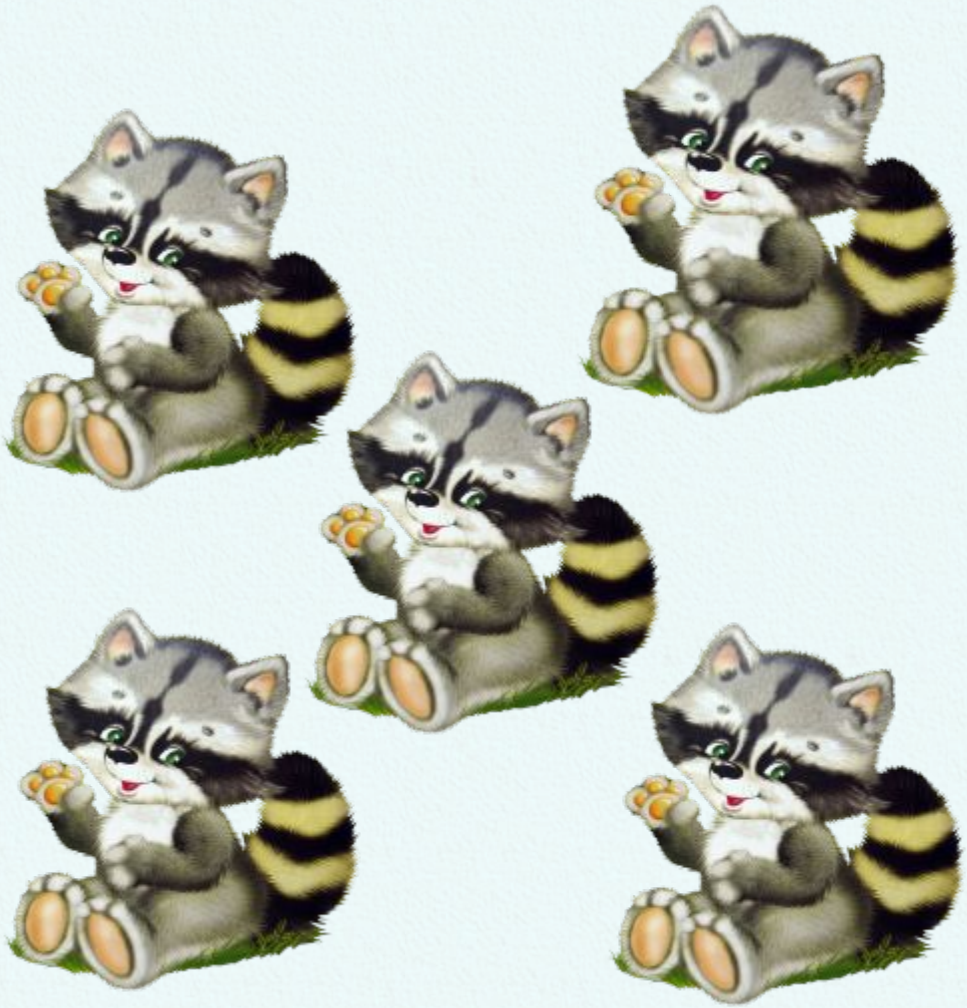

elenaranko.ucoz.ru

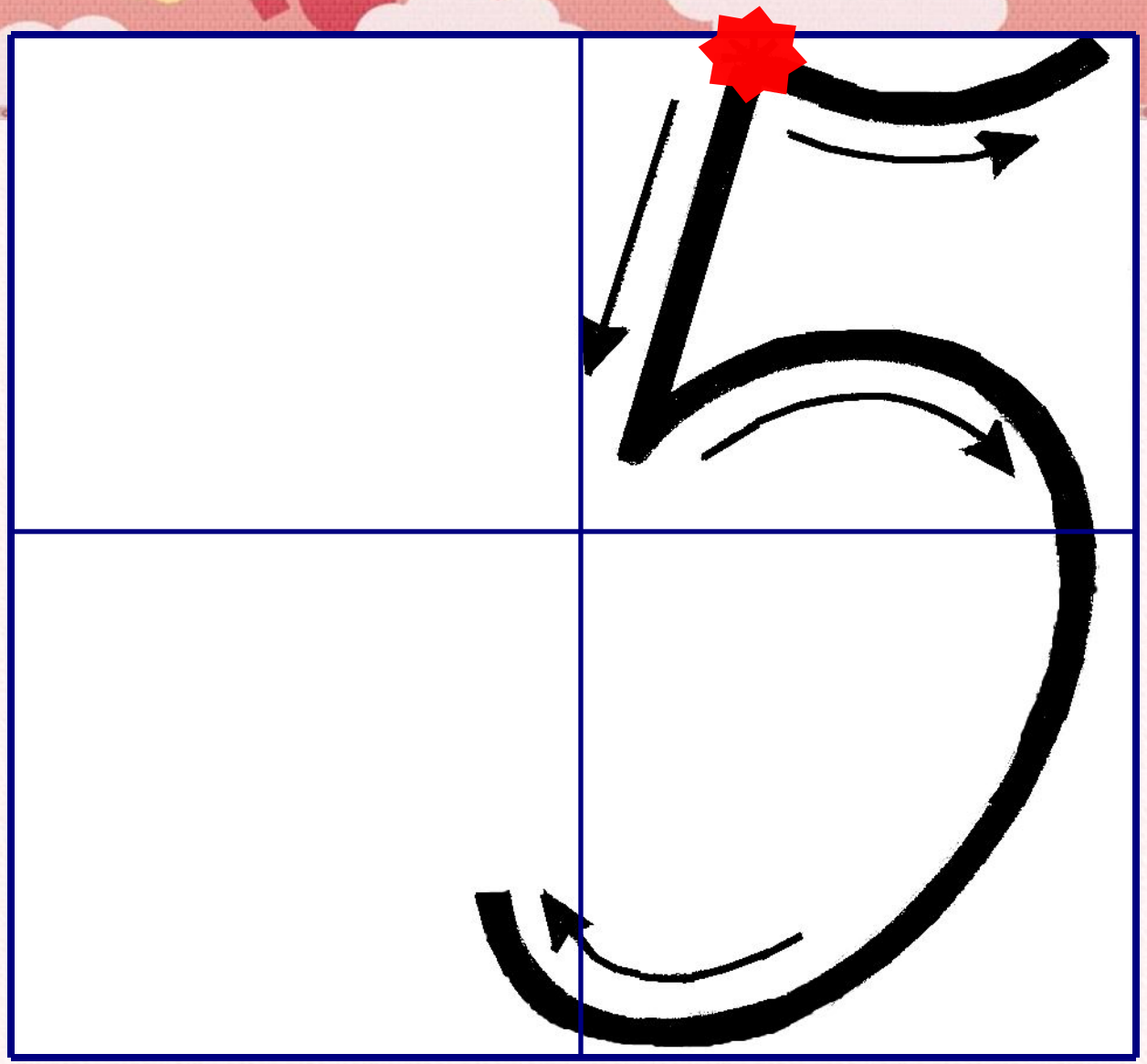

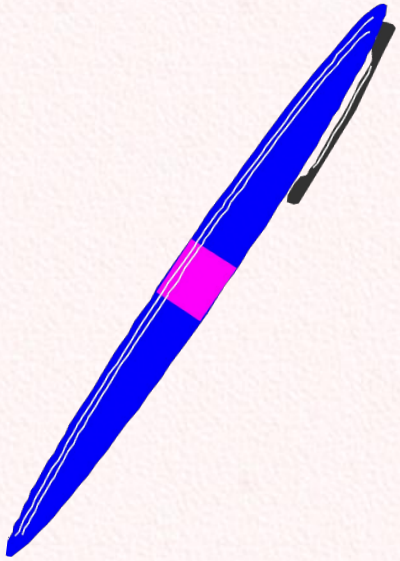

выхо
д

elenaranko.ucoz.ru

Какие четыре равенства можно записать к рисунку ?

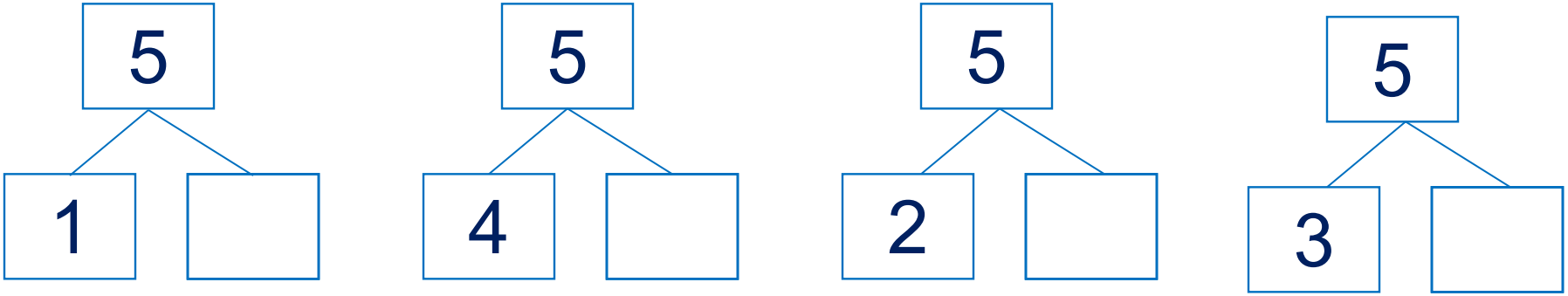

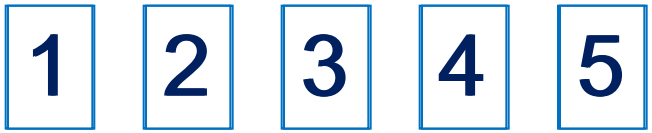

Преврати записи Маши в верные неравенства.
Запиши в «окошках » знаки действий (<, >, =).

1 ☐ 4 3 ☐ 2 4 ☐ 1

5 ☐ 4 5 ☐ 3 5 ☐ 1

< = >