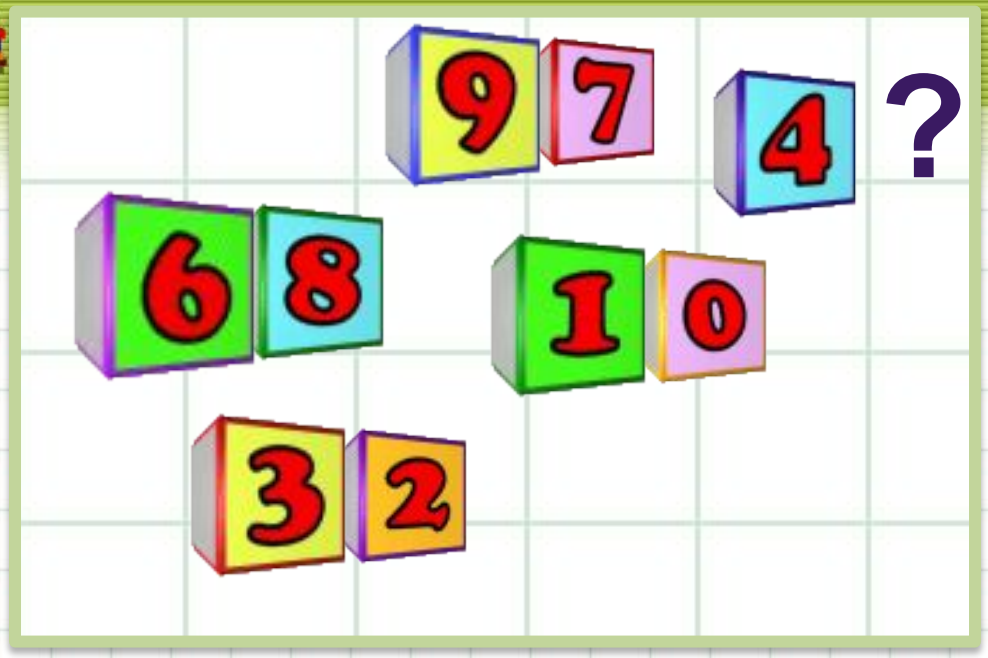

МАТЕМАТИКА

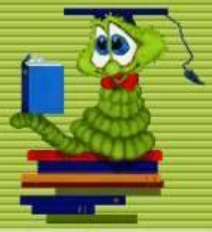

2 *6	18
9 *2	14
2 *4	12
7 *2	10
2 *5	16
8 *2	8

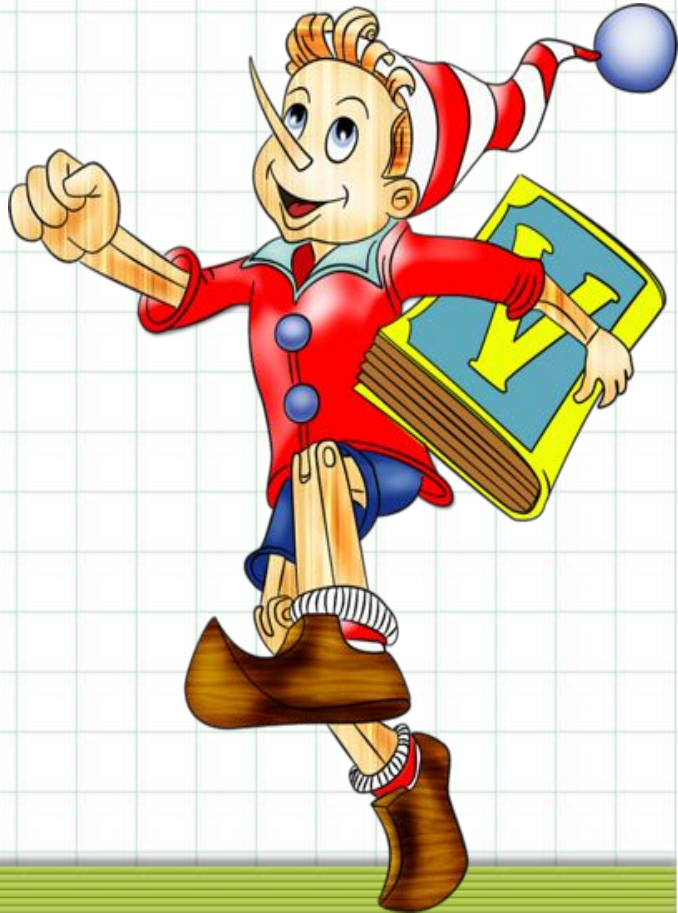

http://aida.ucoz.ru

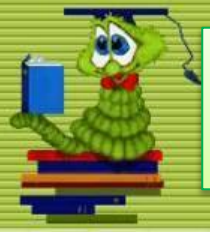

Найдите периметр

Решение:

P = 4+2+4+2 = 12 см

P = (4+2)*2 = 12 см

Отчет: 12 см.

http://aida.ucoz.ru

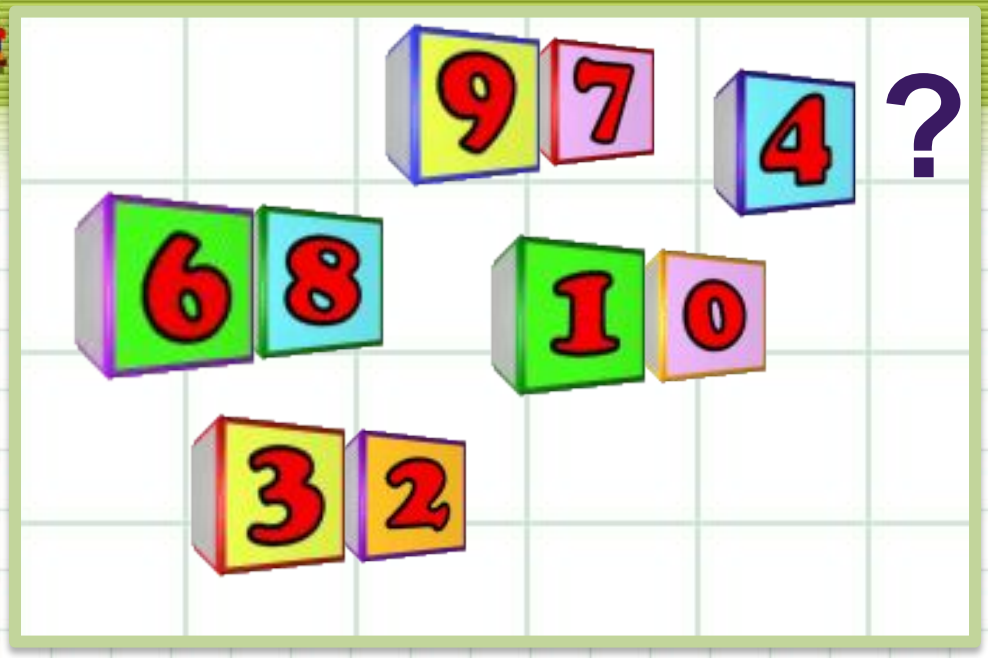

Решение задач на деление

Пальчиковая гимнастика

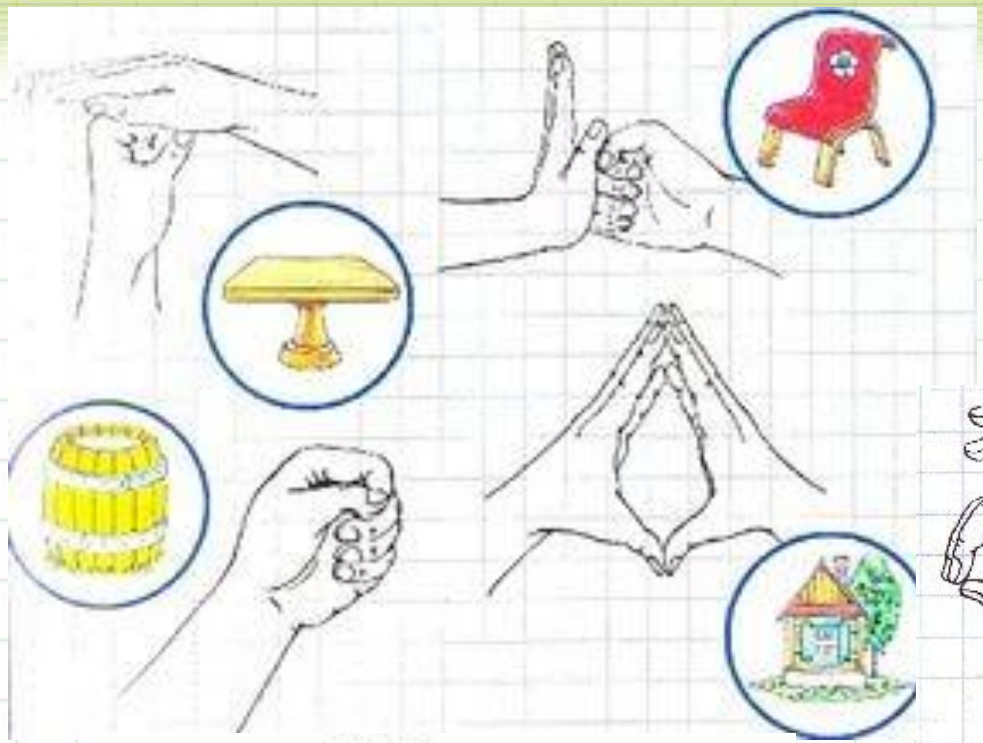

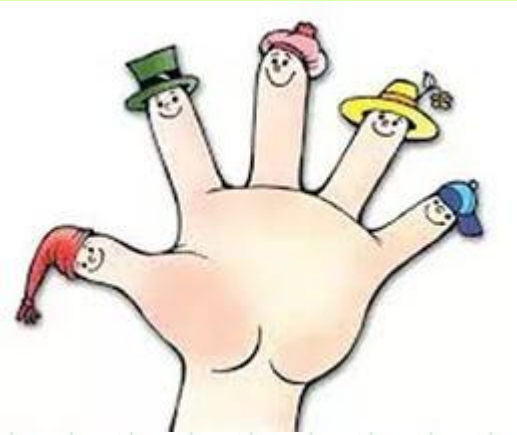

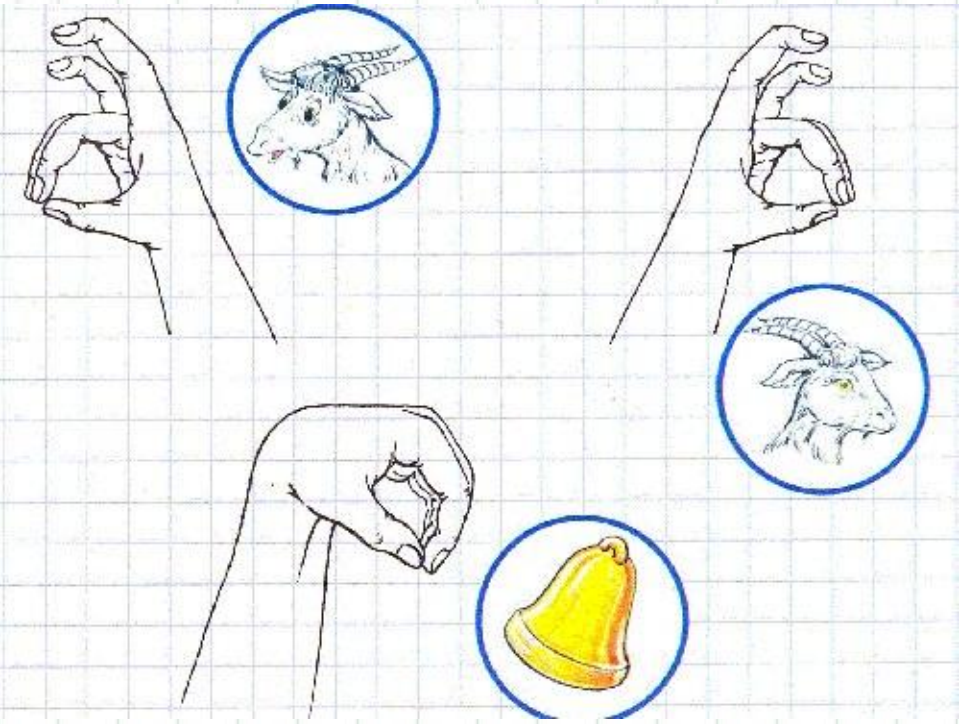

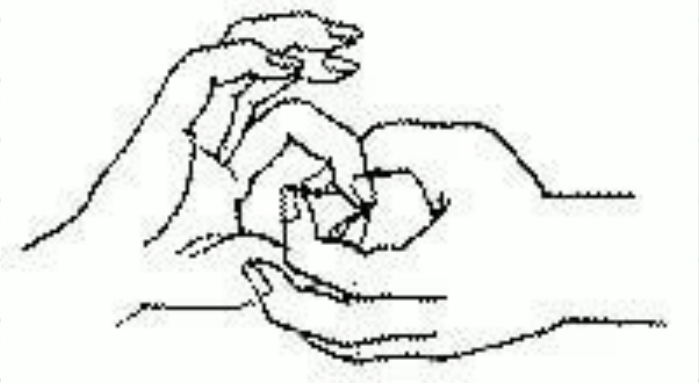

http://aida.ucoz.ru

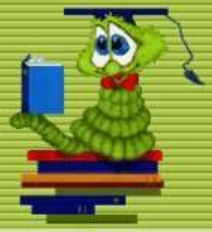

5 апреля.
Классная работа.

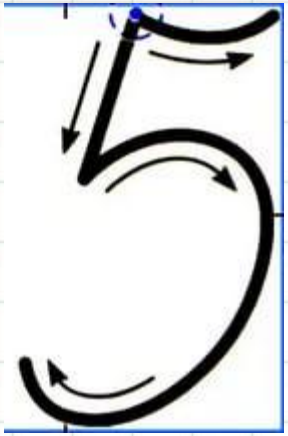
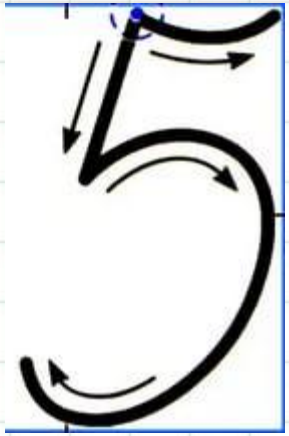
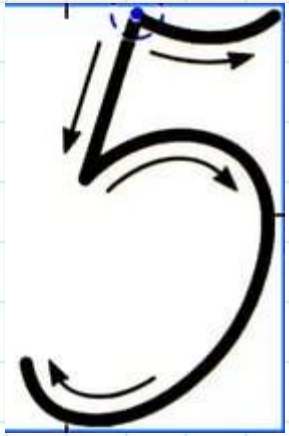
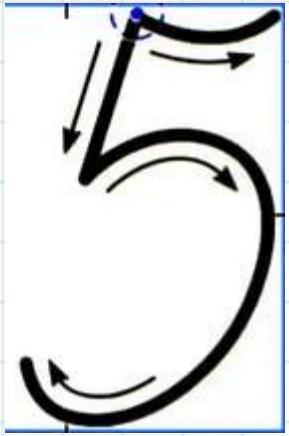
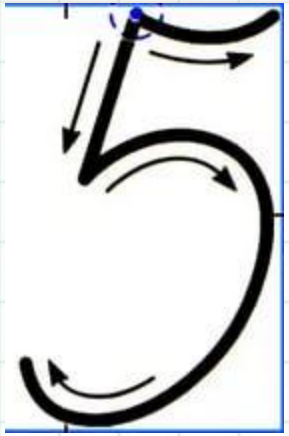

http://aida.ucoz.ru

Обяснение новой темы

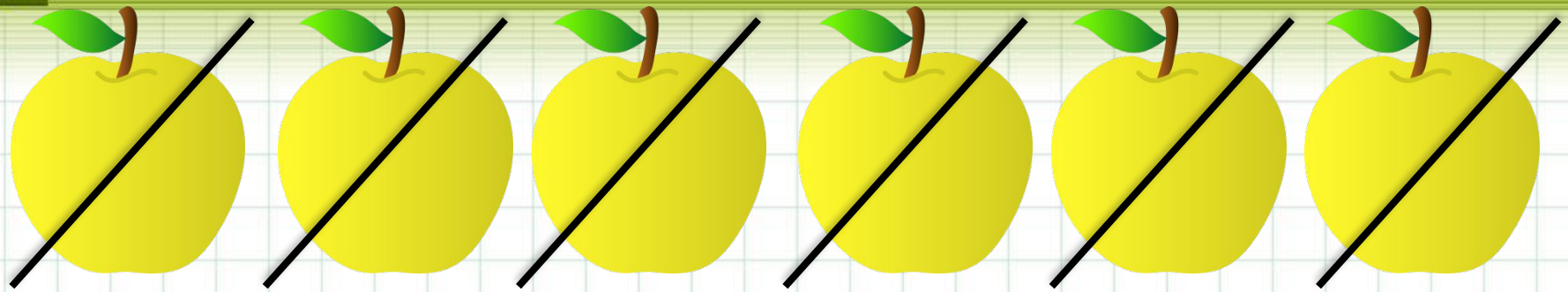

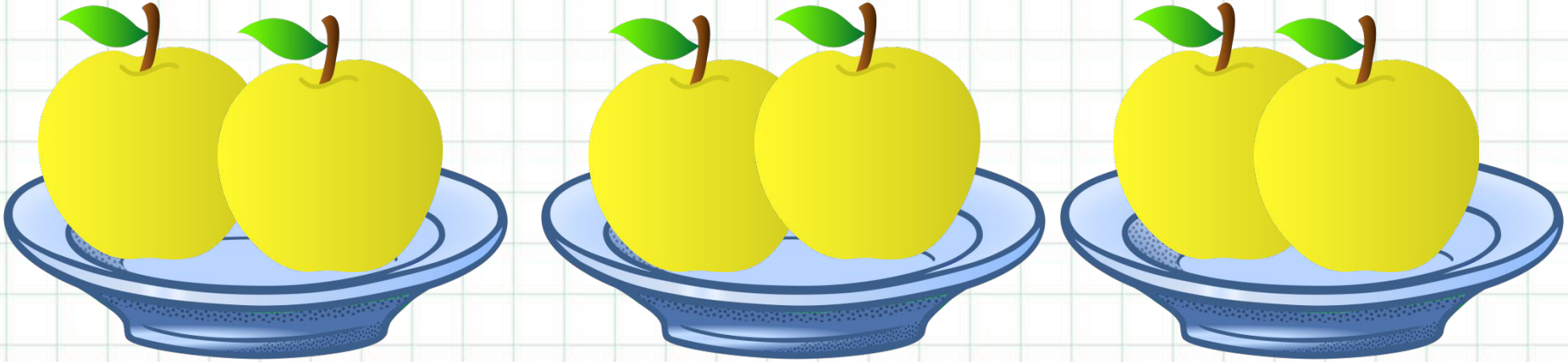

http://aida.ucoz.ru

Объяснение новой темы

Решение:

6 : 3 = 2 (ябл.) – в одной тарелке.

Ответ: 2 яблока.

http://aida.ucoz.ru

Задача №1 с.60

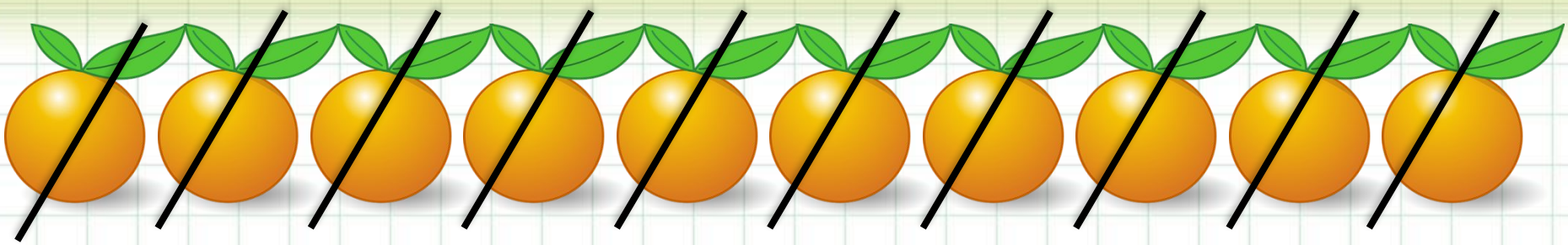

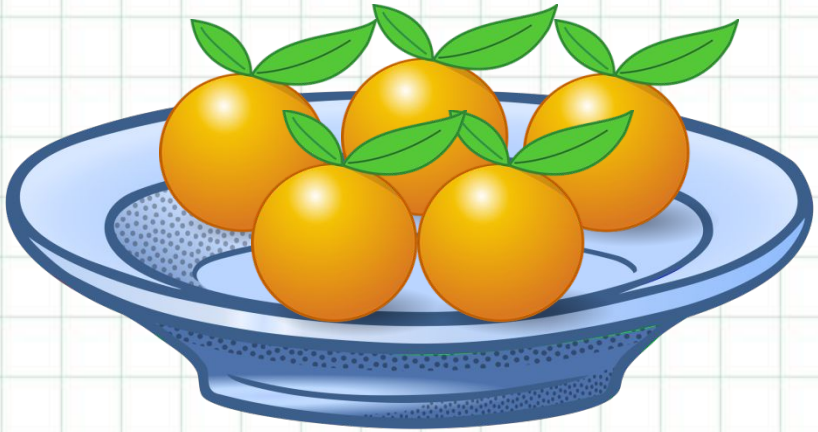

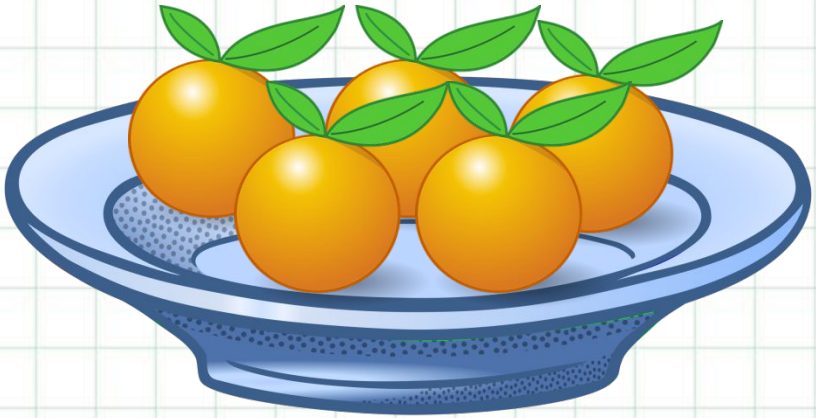

http://aida.ucoz.ru

Задача №1 с.60

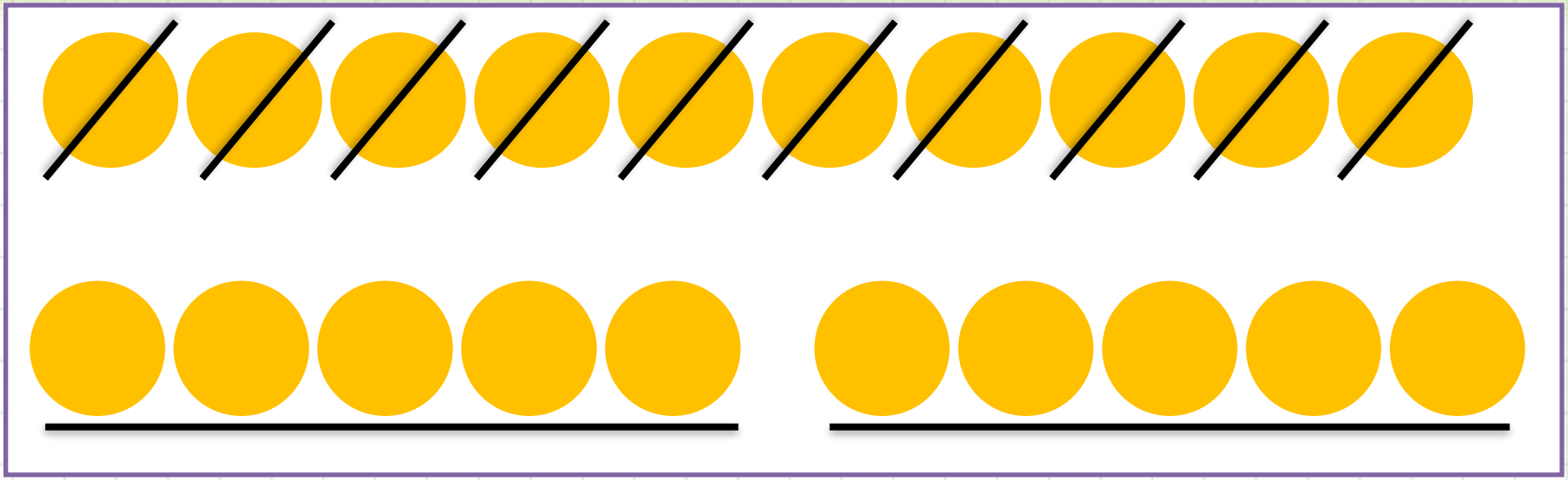

Решение:

10 : 2 = 5 (ап.) – на одной тарелке.

Ответ: 5 апельсинов.

http://aida.ucoz.ru

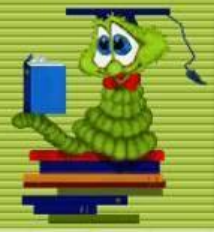

№4 с.60

1 группа	2 группа	3 группа
28+x=28 x= 28-28 x= 0 Ответ: 0 **Проверка:** 28+0=28	x-74=0 x= 0+74 x= 74 Ответ: 74 **Проверка:** 74-74=0	y+6=12 y= 12-6 y= 6 Ответ: 6 **Проверка:** 6+6=12

http://aida.ucoz.ru

Домашнее задание

№ 3, № 6 стр. 60

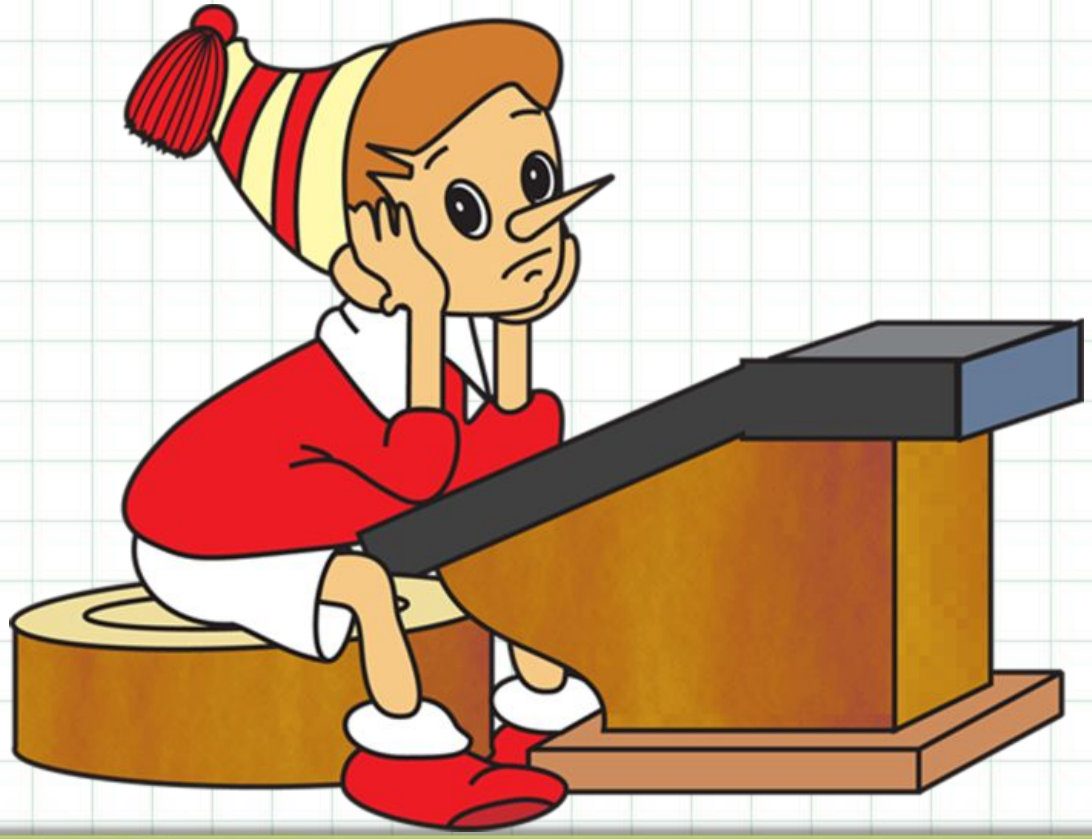

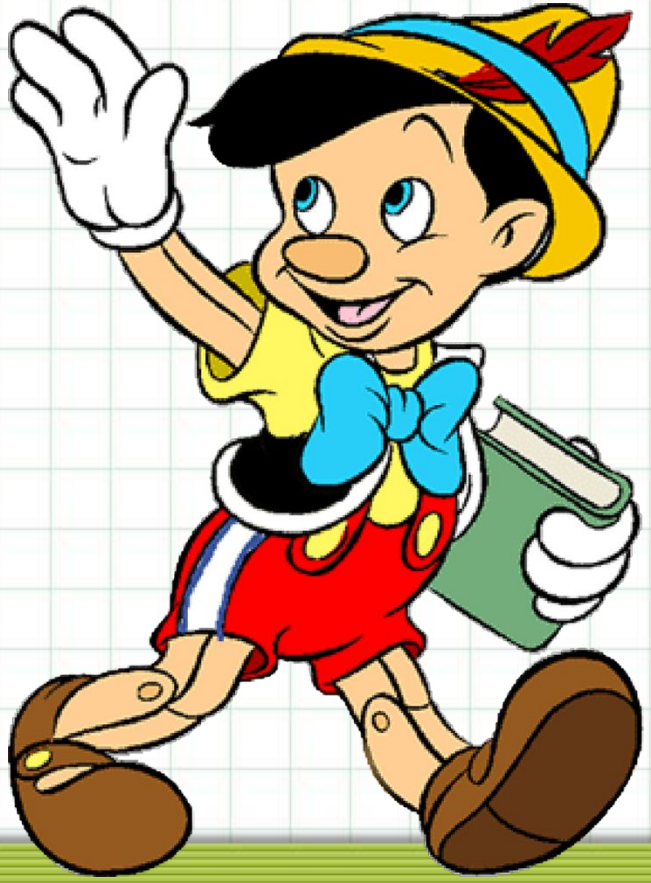

http://aida.ucoz.ru

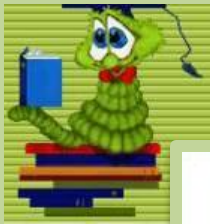

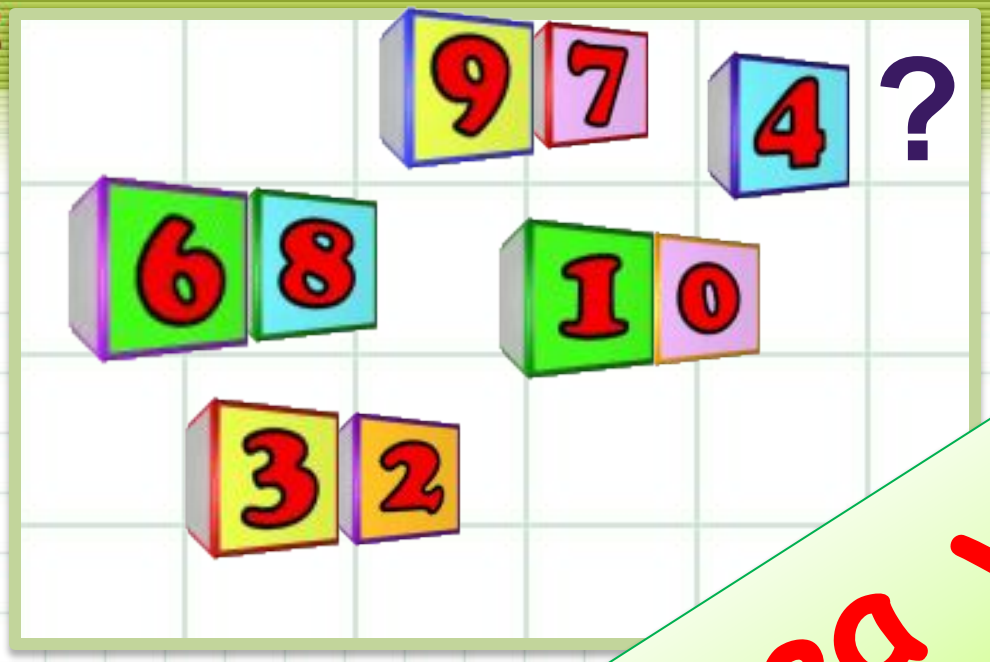

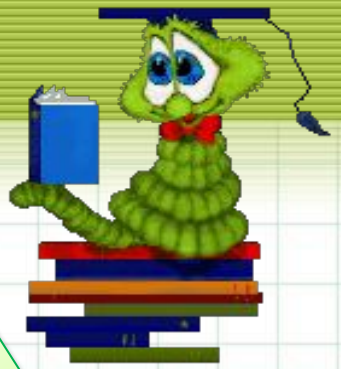

Спасибо за Урок!

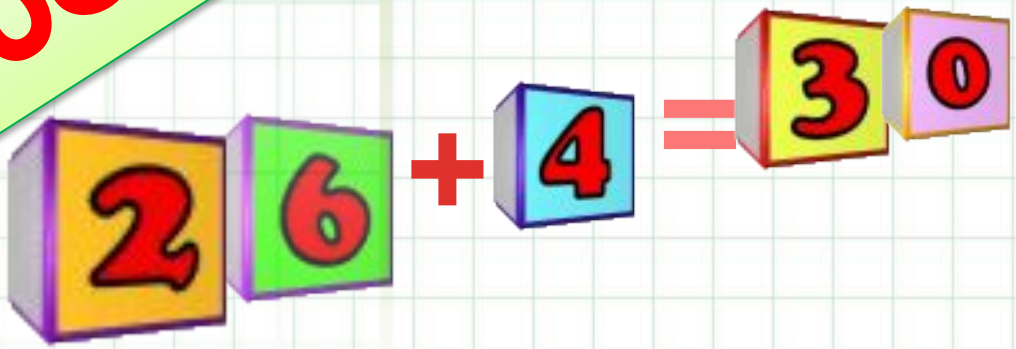