Тренажер

«Сложение и вычитание в пределах 100 без перехода через разряд»

Математика 2 класс

Автор: Решетняк Виктория Леонидовна, учитель начальных классов

МОУ «Школа №30 г.Донецка»

Дорогие друзья!

Перед вами математический трена-жёр. Нажимайте мышкой на слайд и задание будет меняться. А чтобы проверить, правильно ли вы решили пример или уравнение - нажмите на соответствующую кнопку ниже задания.

Желаю удачи!

переход на следующий слайд

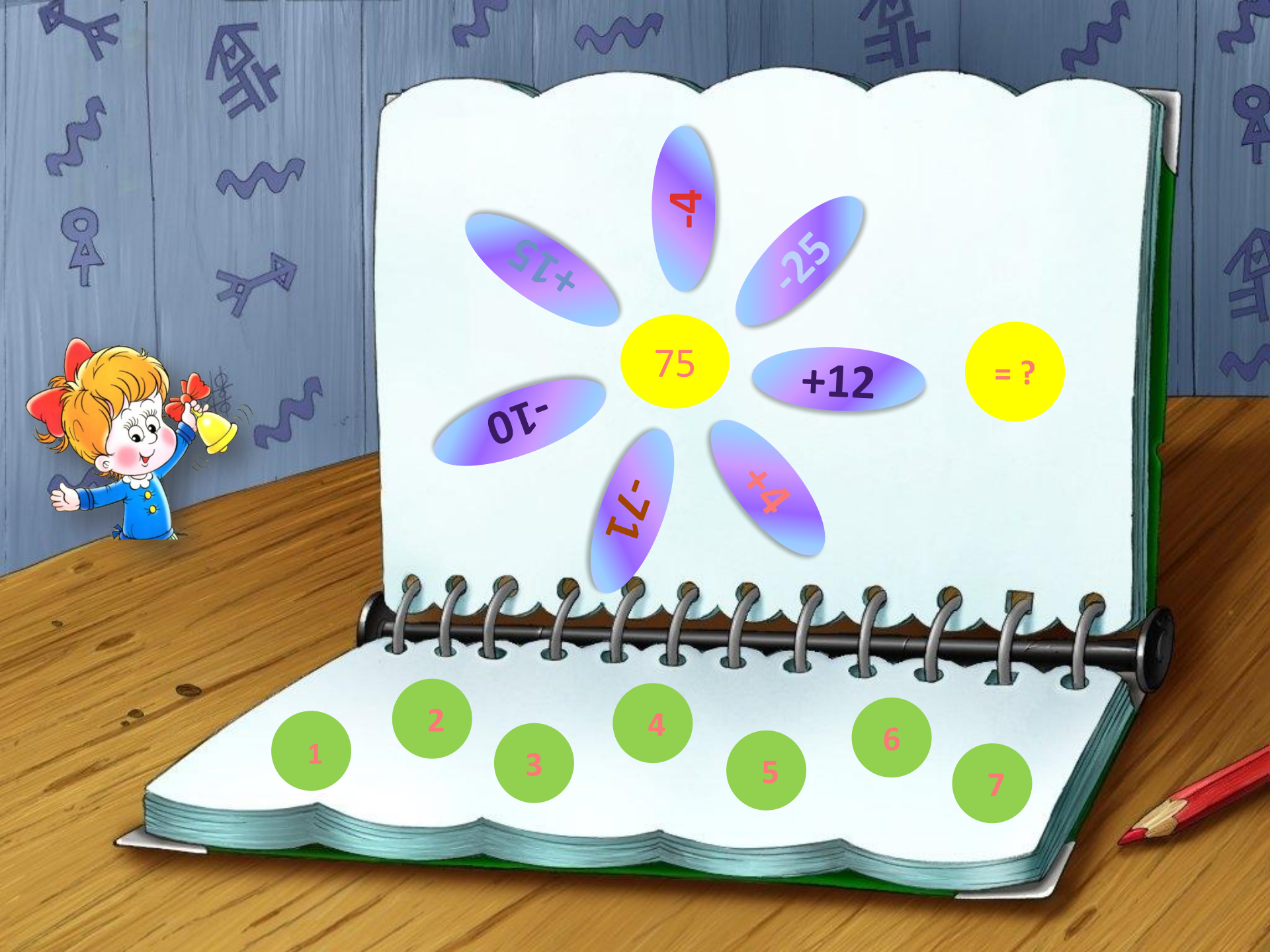
-4
+15
-25
75
+12
= ?
-10
+4
-71
1
2
3
4
5
6
7

-5
+4
5
+3
1
X
-2
0
-1
2
+0
=
6
5

+22
-2
-50
52
+8
=?
+35
-12

-14
9+
+23
64
-30
=?

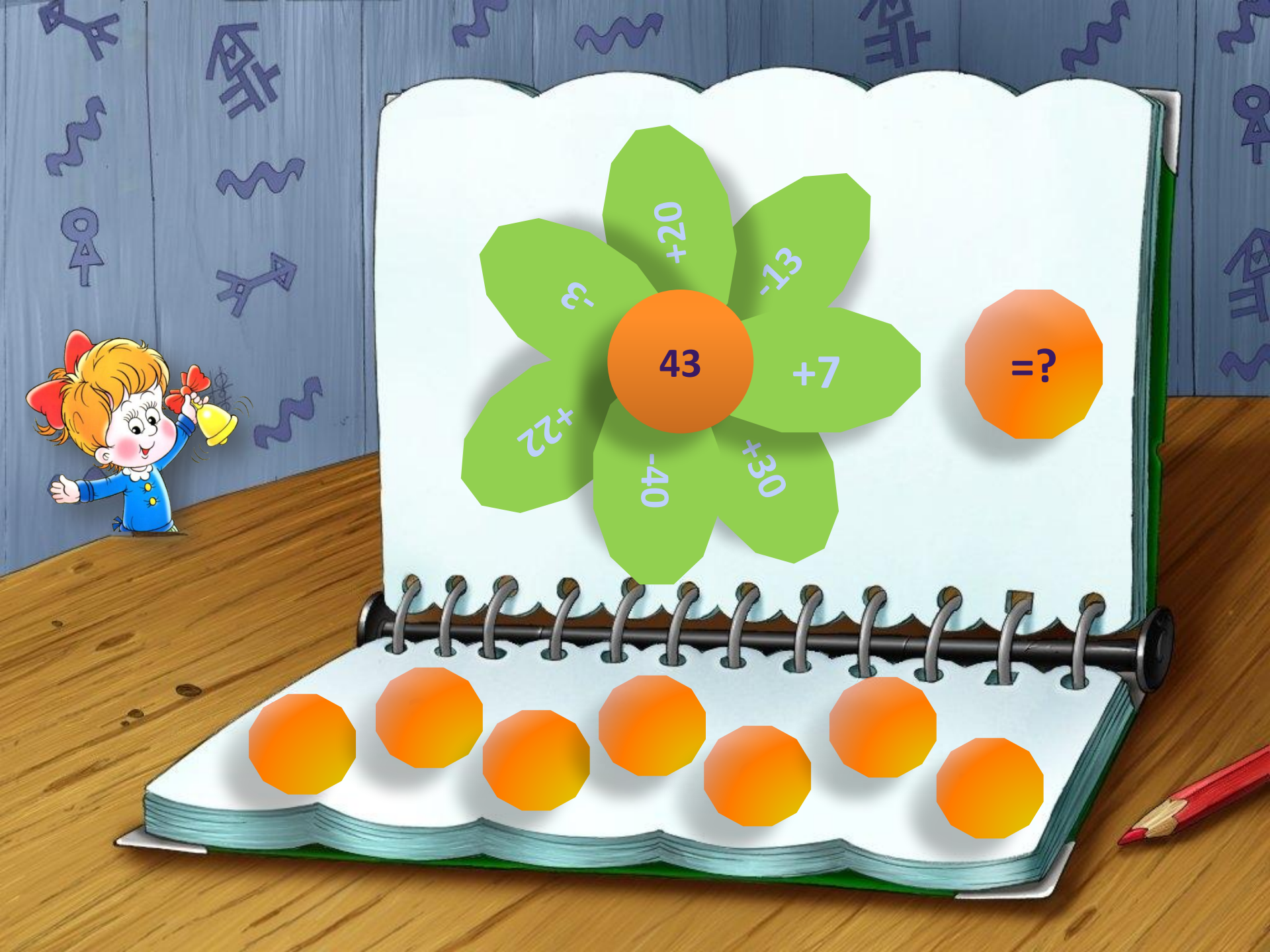

-20
+36

43
+20
-13
+7
+30
-40
+22
3
=?

Шаблон Рожко Натальи Викторовны МОУ СОШ №32 г. Комсомольска-на-Амуре учителя начальных классов
http://pedsovet.su/load/393-1-0-14568

http://s017.radikal.ru/i442/1507/4a/70a38cfac5f4.png
девочка с колокольчиком