Сборник задач №2

Автор Галиева С.А.

Задача №1

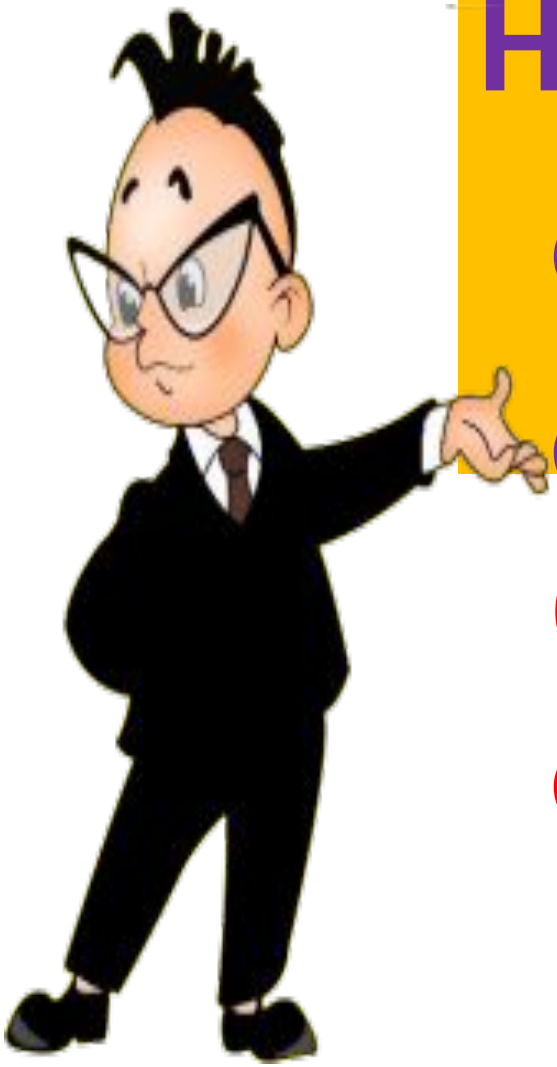

На шахматной доске стояли **4** чёрные фигуры и **5** белых.

Сколько всего фигур стояло на шахматной доске?

Задача

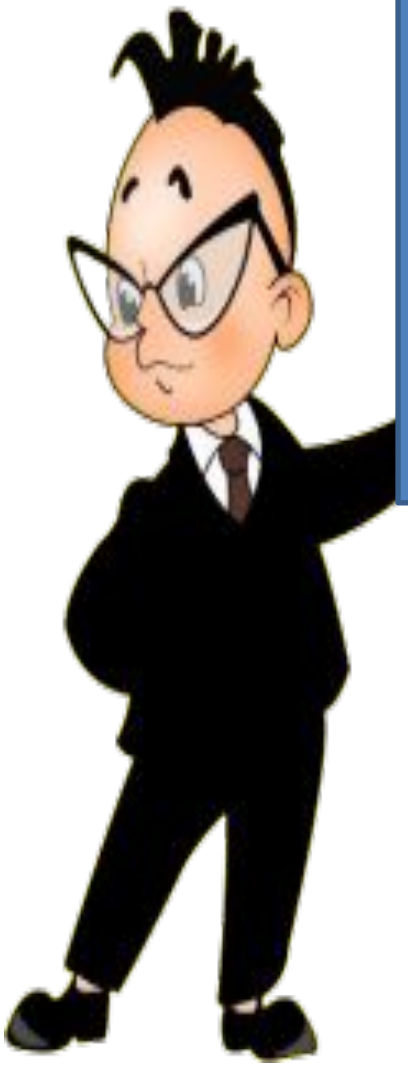

УСЛОВ

ИЕ

ВОПР

Задача

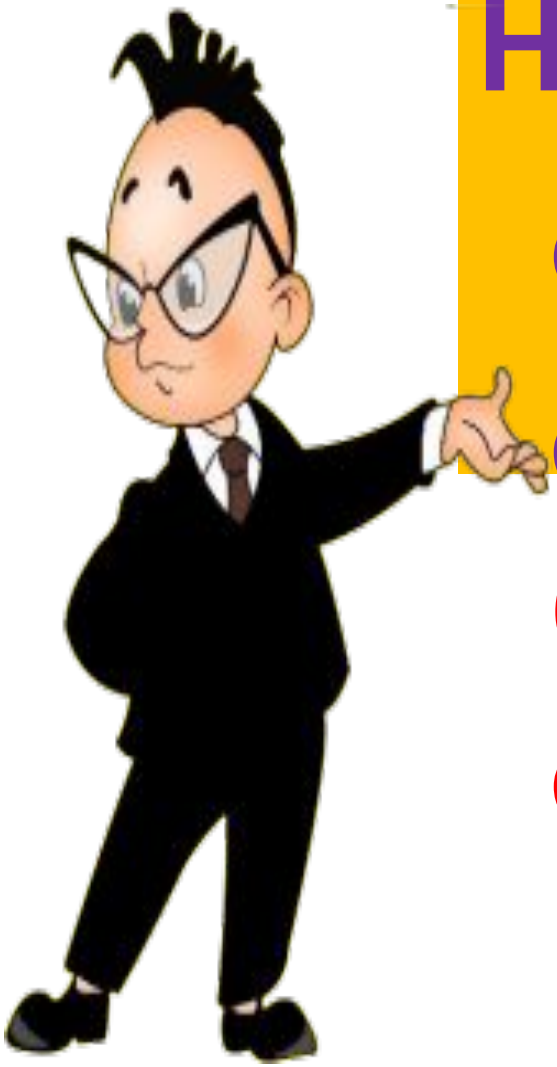

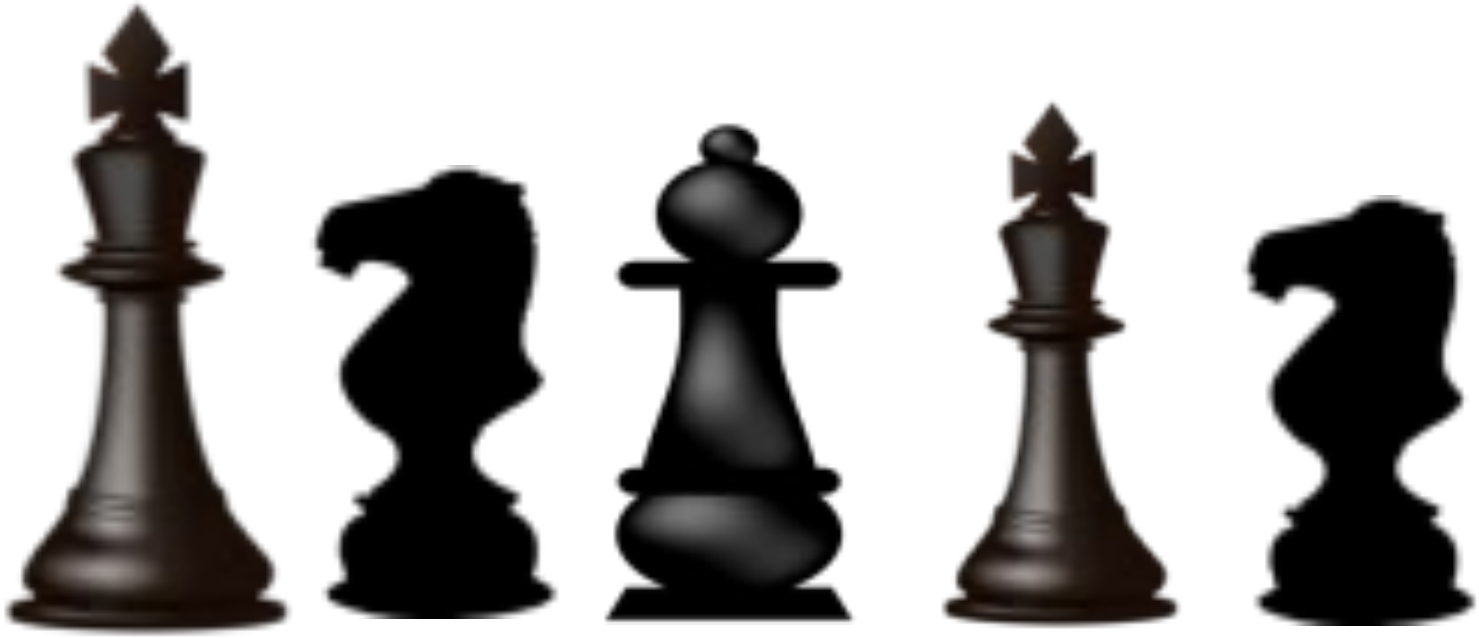

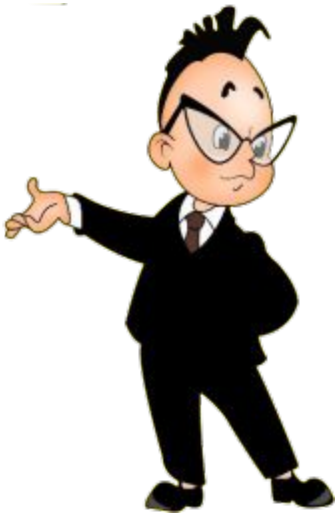

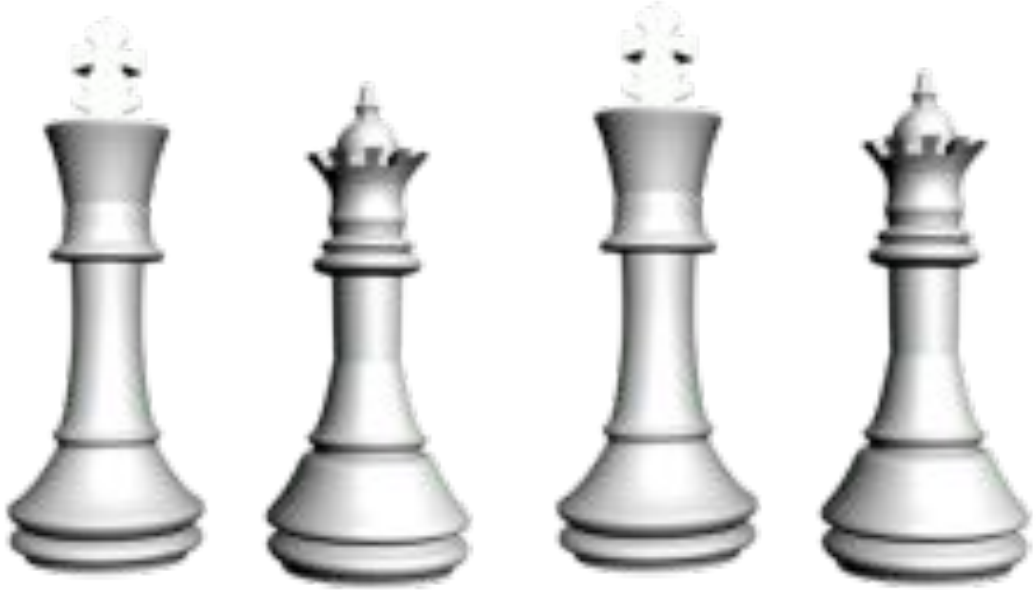

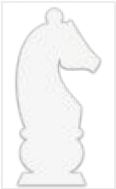

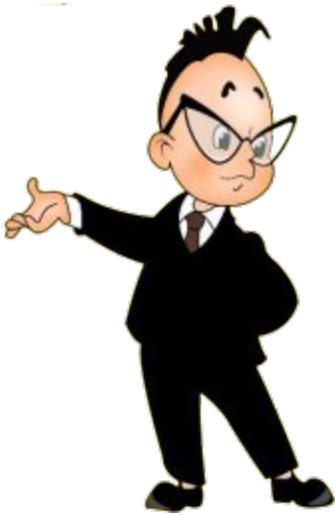

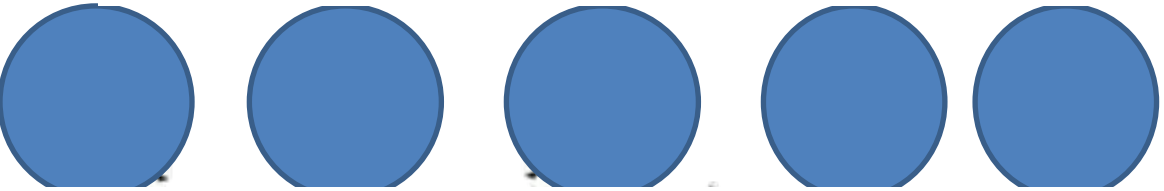

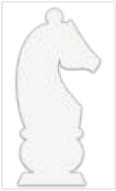

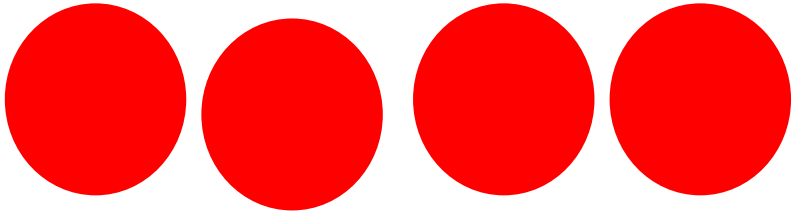

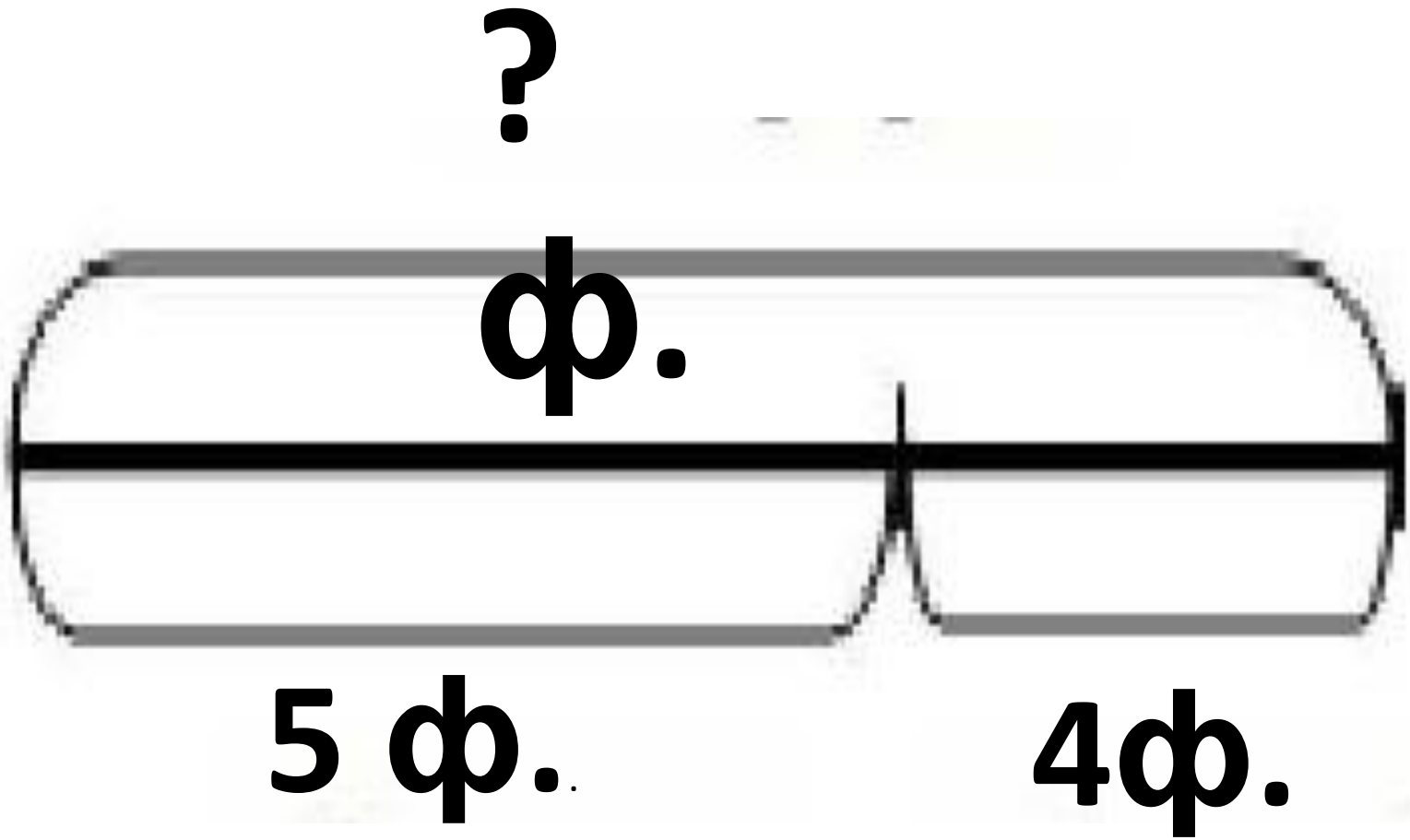

На шахматной доске стояли **4** чёрные фигуры и **5** белых.

Сколько всего фигур стояло на шахматной доске?

?
ф.
5 ф.
4ф.

РЕШЕНИЕ

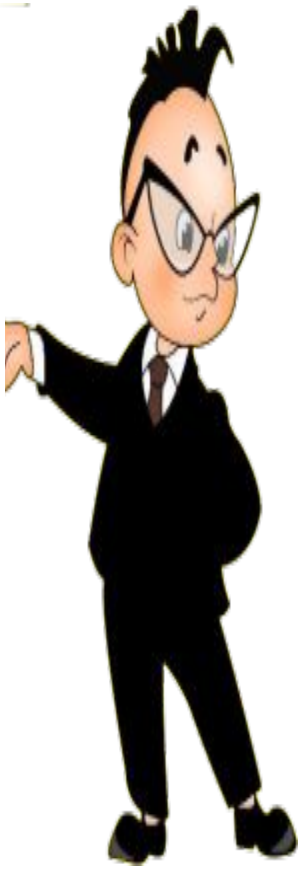

5 – 4

Ответ: 1 фигура

5 + 4 = 9 (ф.)

Ответ: 9 фигур

Задача №2

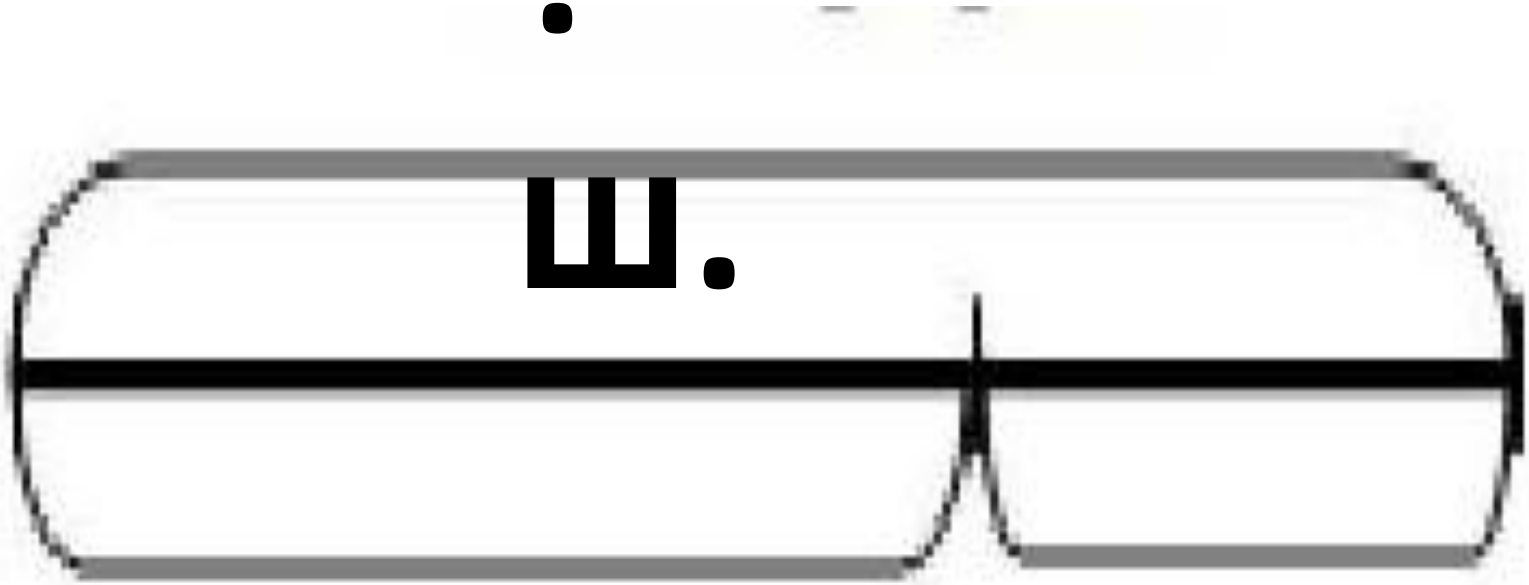

На ёлочке висело 5 больших шаров и 4 маленьких.

Сколько всего шаров висело на ёлочке?

?
ш.
5 ш.
4ш.

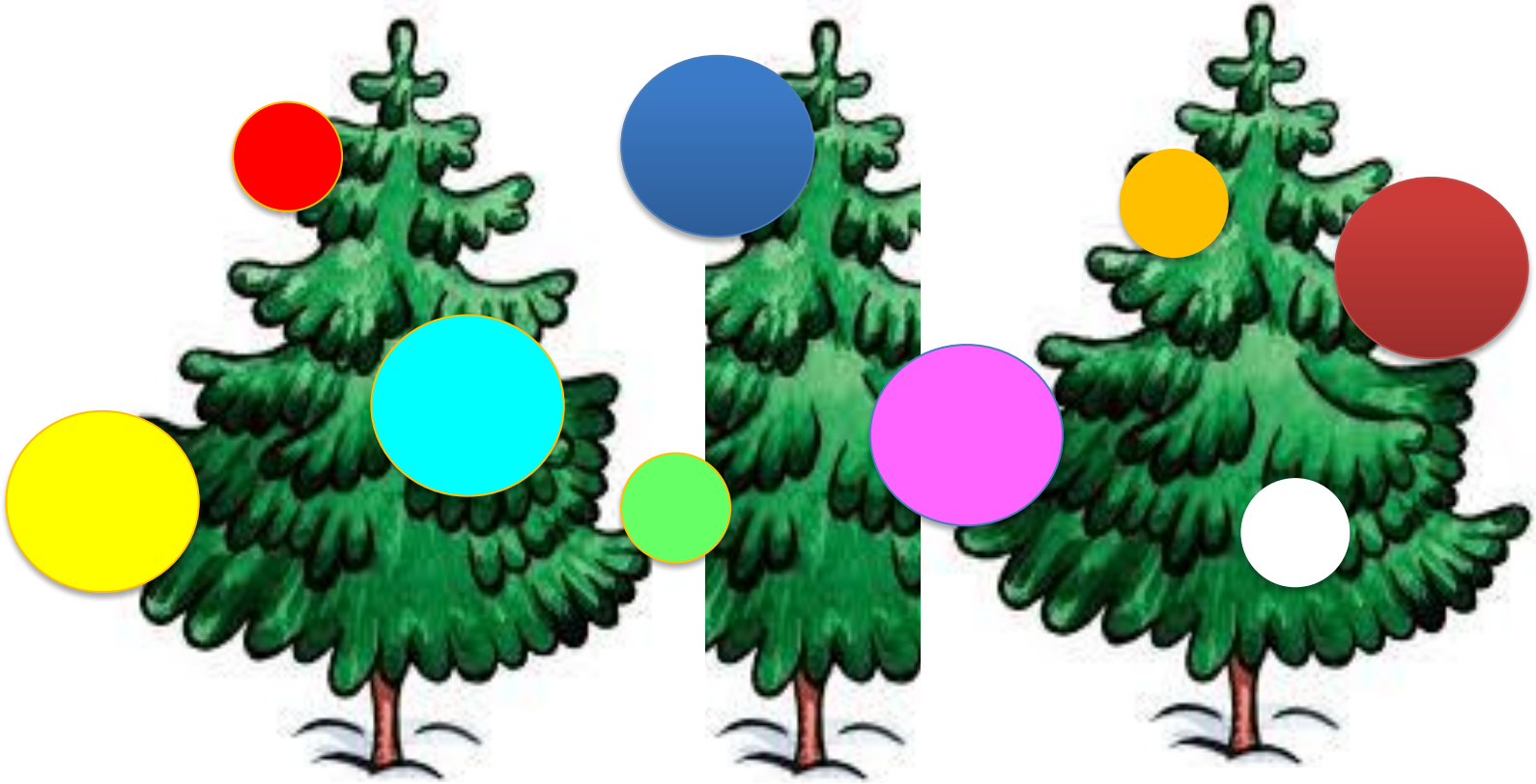

5 + 4 = 9 (ш.)

Ответ : 9 шаров.

Задача №3

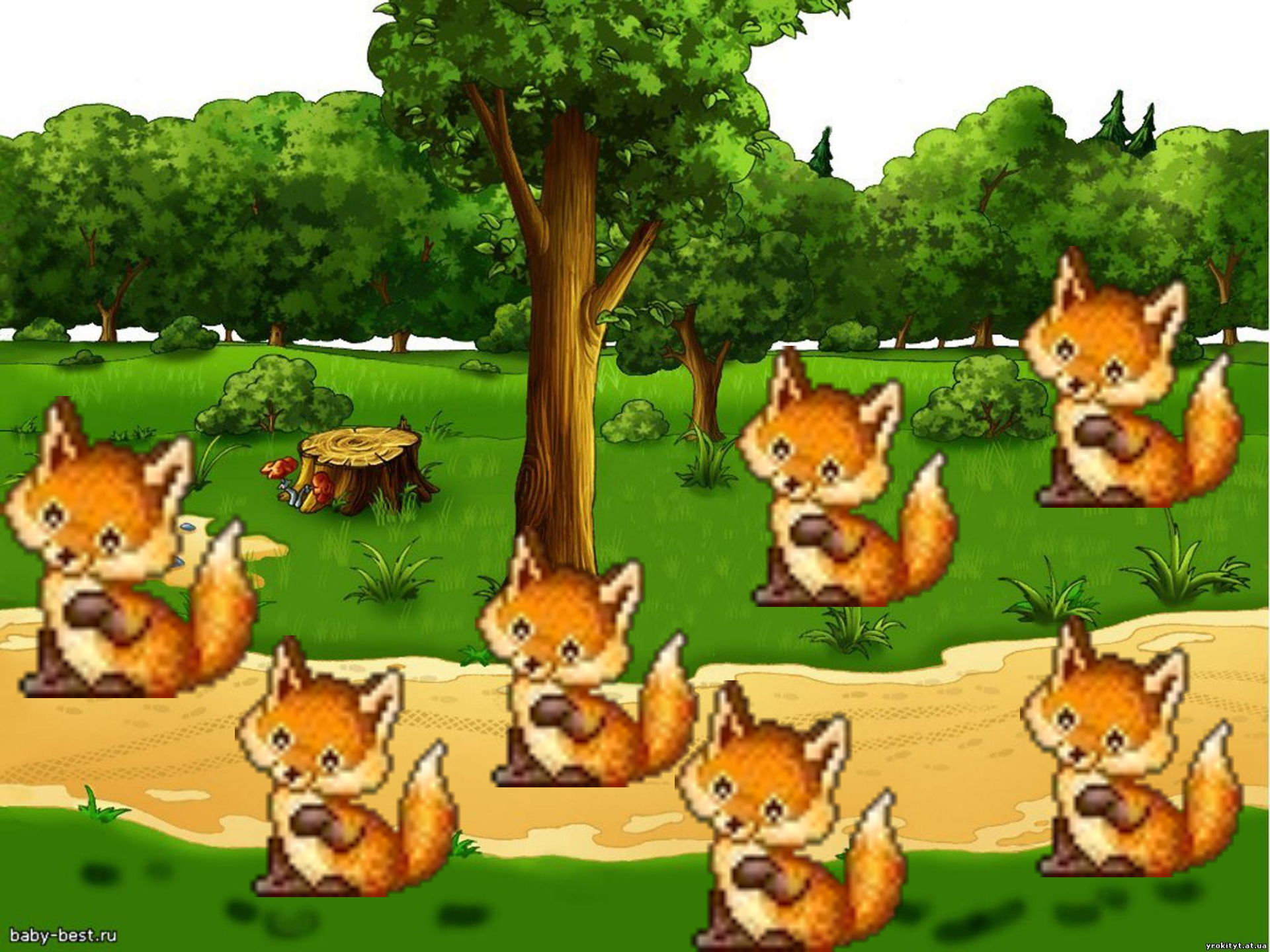

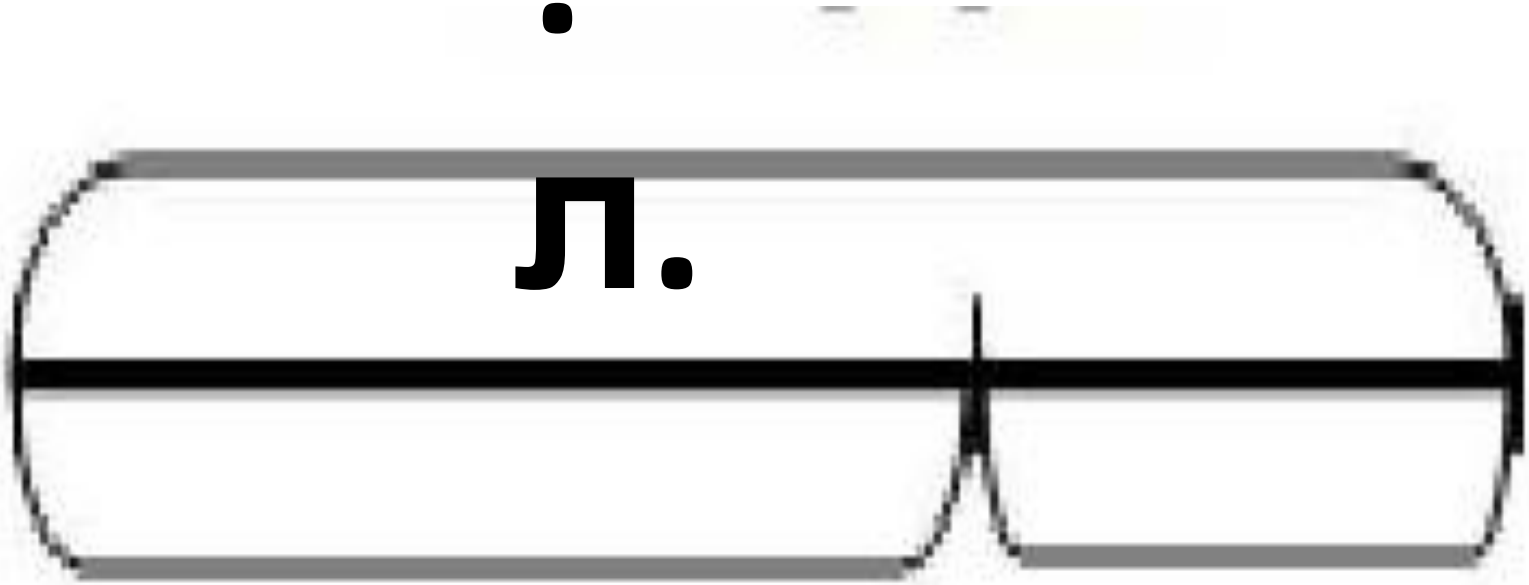

На поляне играли 4 лисёнка .Потом прибежали к ним ещё 3 лисёнка.

Сколько лисят играют?

baby-best.ru
yrokityt.at.ua

?
л.
4л.
3л.

ЛИСЯТ.

Задача №4

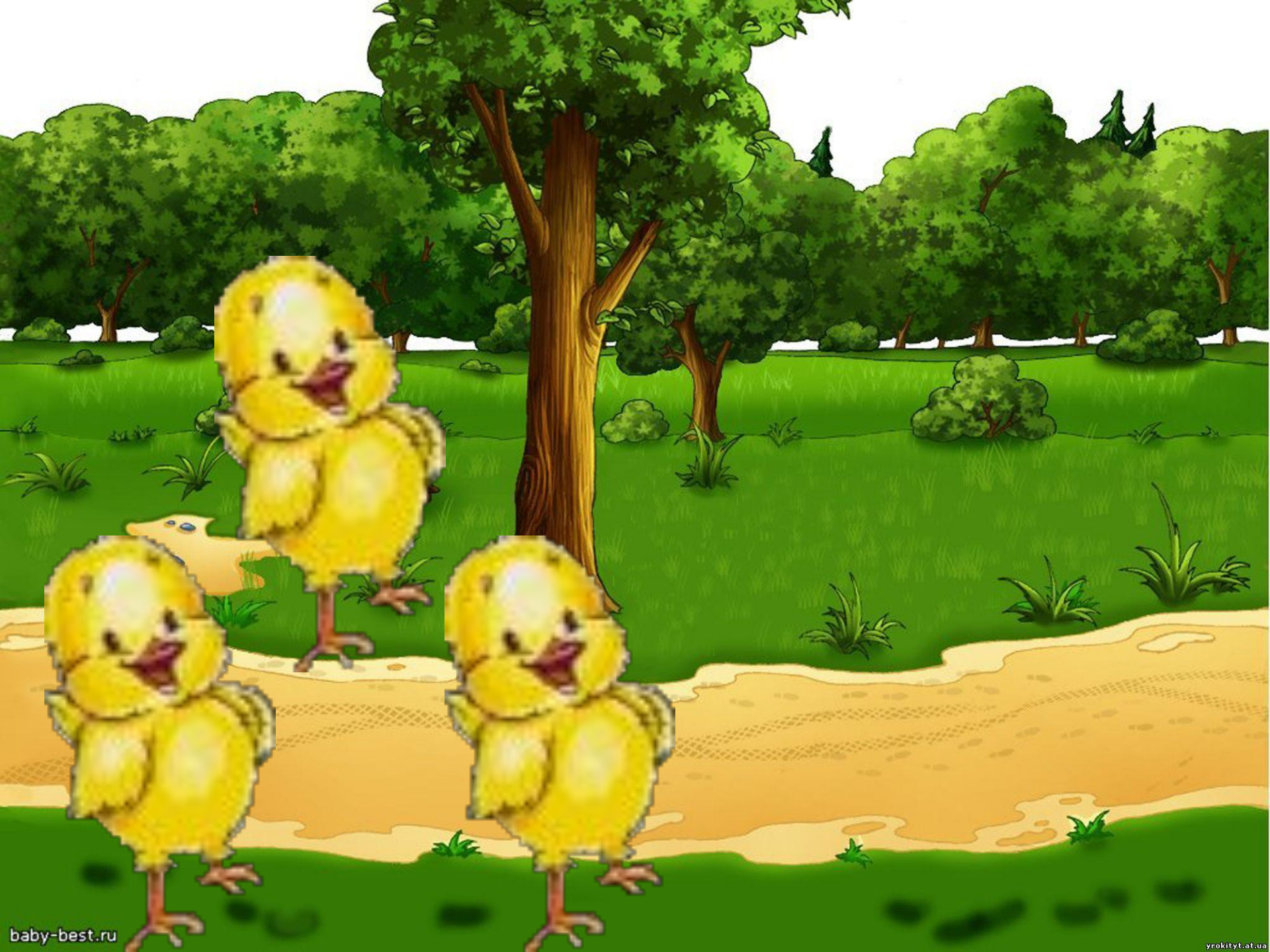

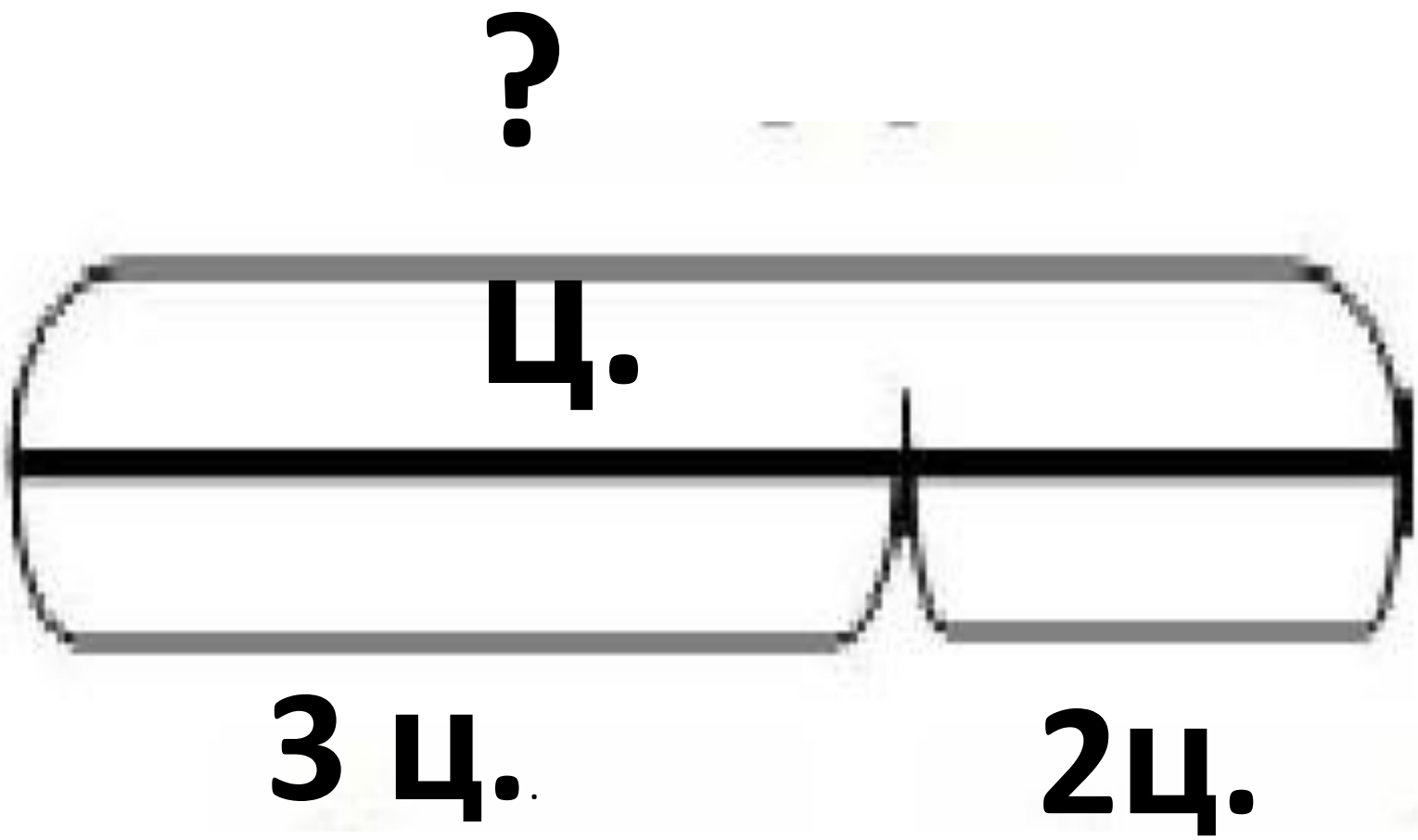

Во дворе играли 3 цыплёнка.К ним прибежали 2 цыплён-ка.

Сколько цыплят всего?

baby-best.ru
yrokityt.at.ua

?
Ц.
3 Ц.
2Ц.

3+2=5 (ц.)

Ответ : 5 ц.

Задача №5

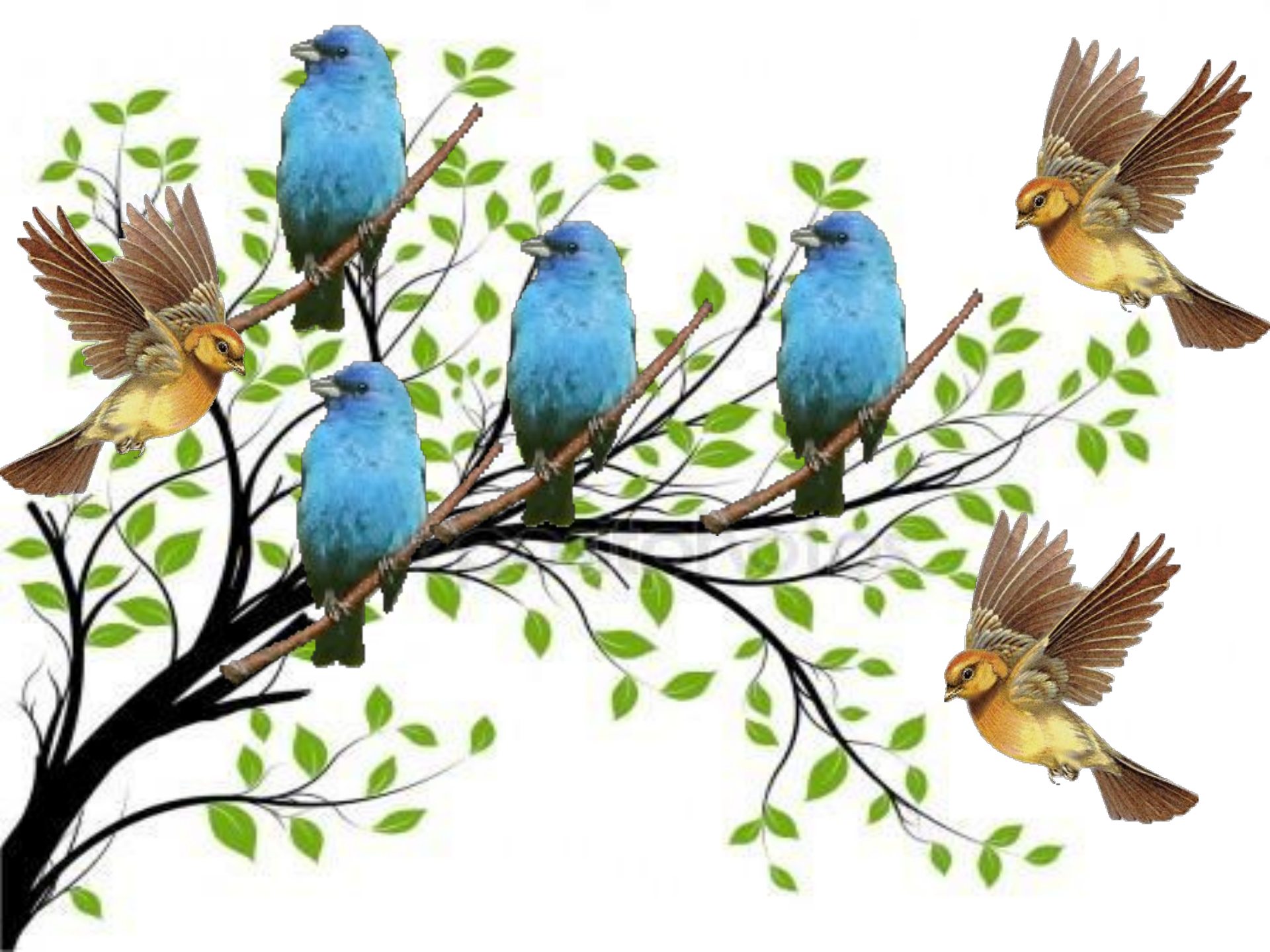

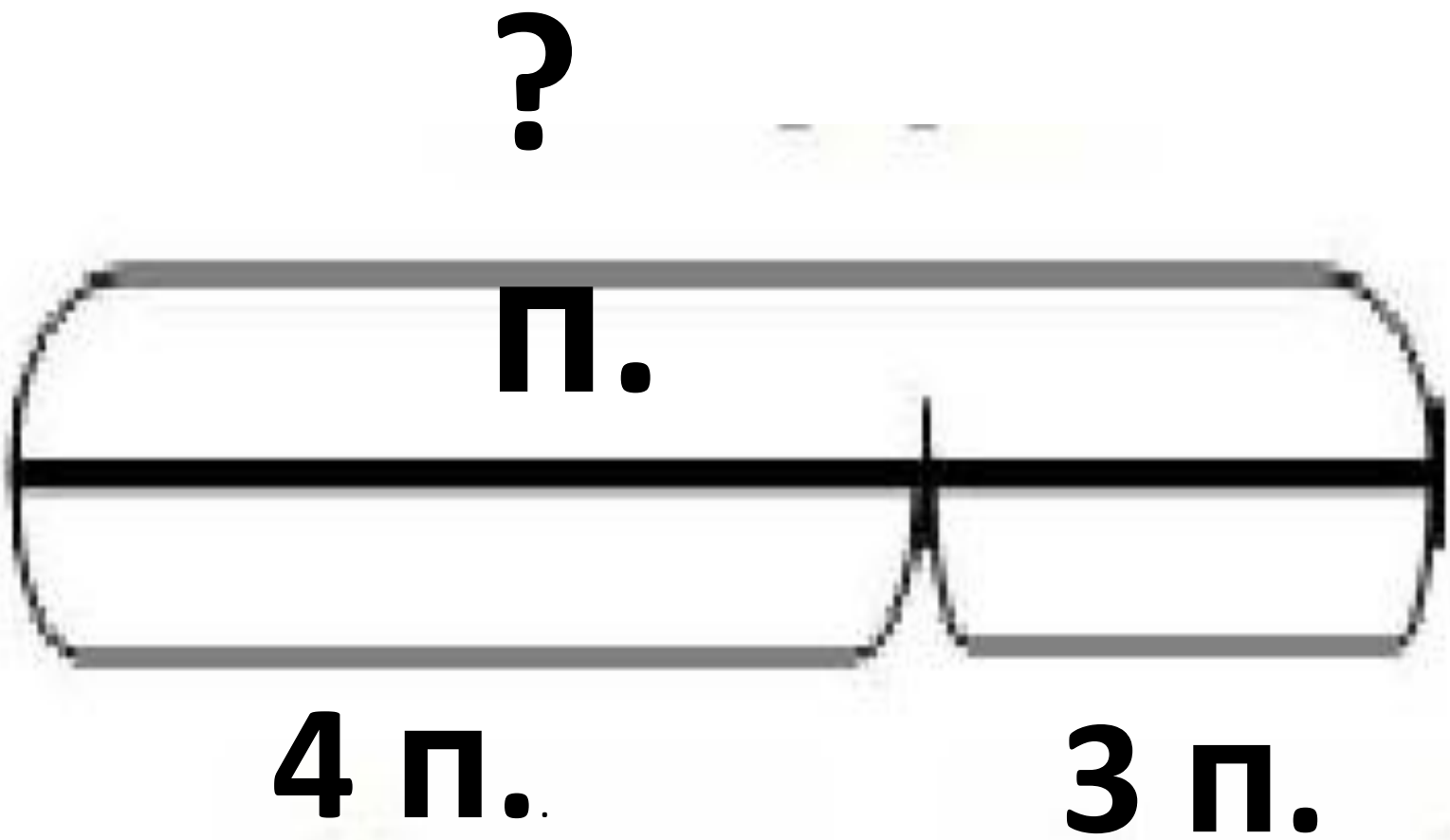

На дереве было 4 птицы. Потом прилетели ещё 3 птицы.

Сколько птиц на дереве?

?
п.
4 п.
3 п.

4+3=7(п.)

Ответ :7 птиц .

Задача №6

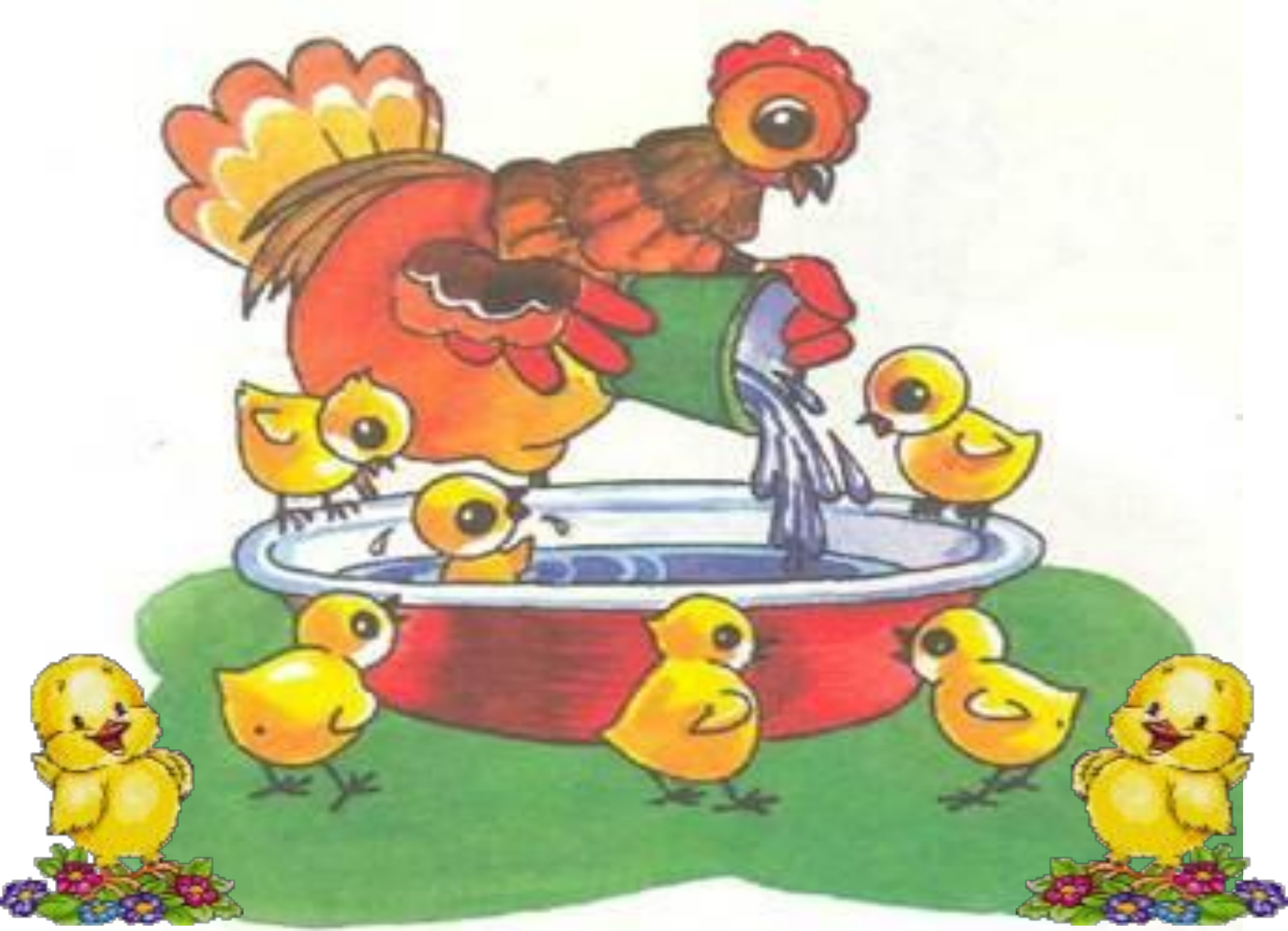

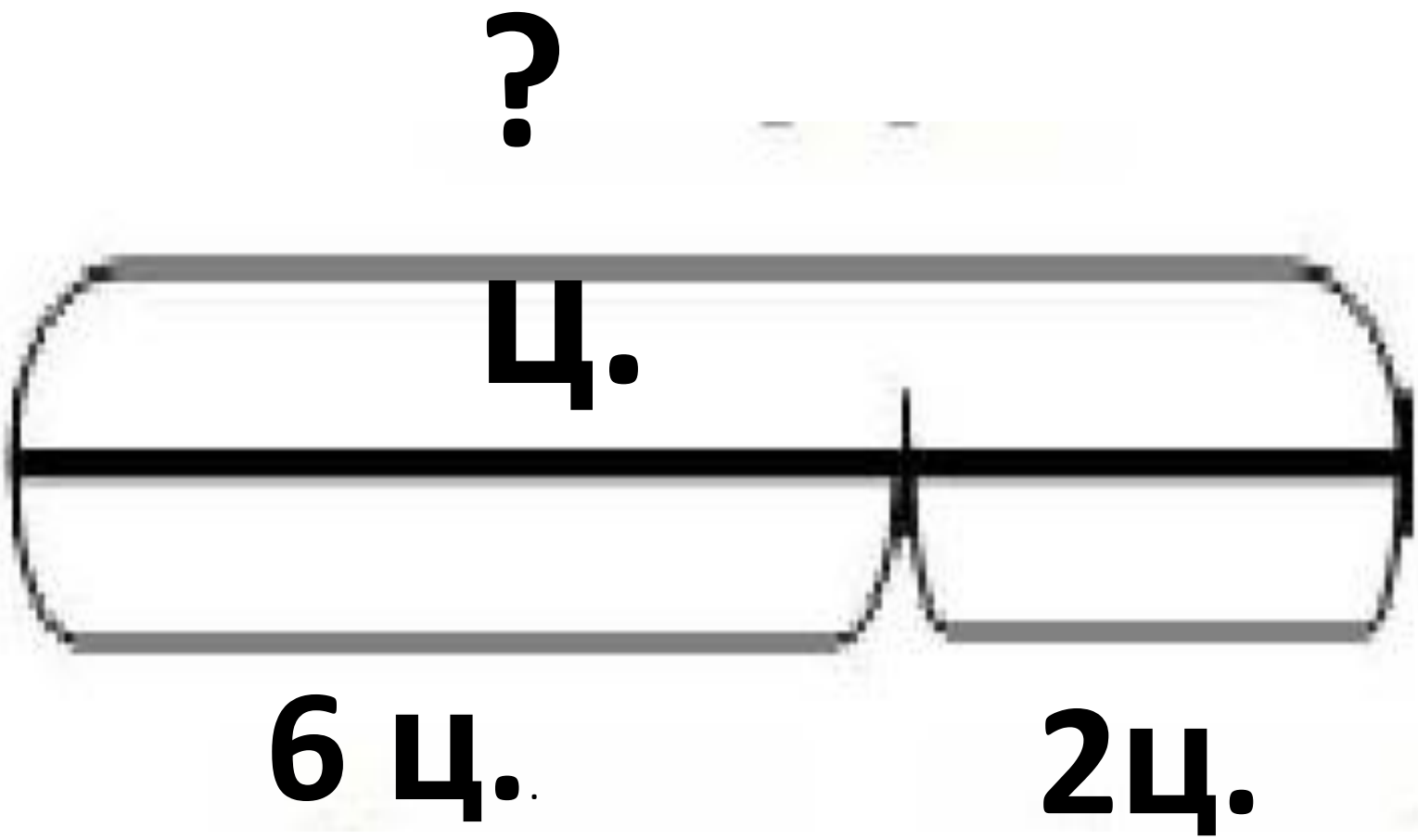

Курочка искупала 6 цыплят.Потом прибежали ещё 2 цыплёнка.Сколько цыплят

?
Ц.
6 Ц.
2Ц.

6+2=8(ц.)

Ответ: 8 цыплят

Задача №7

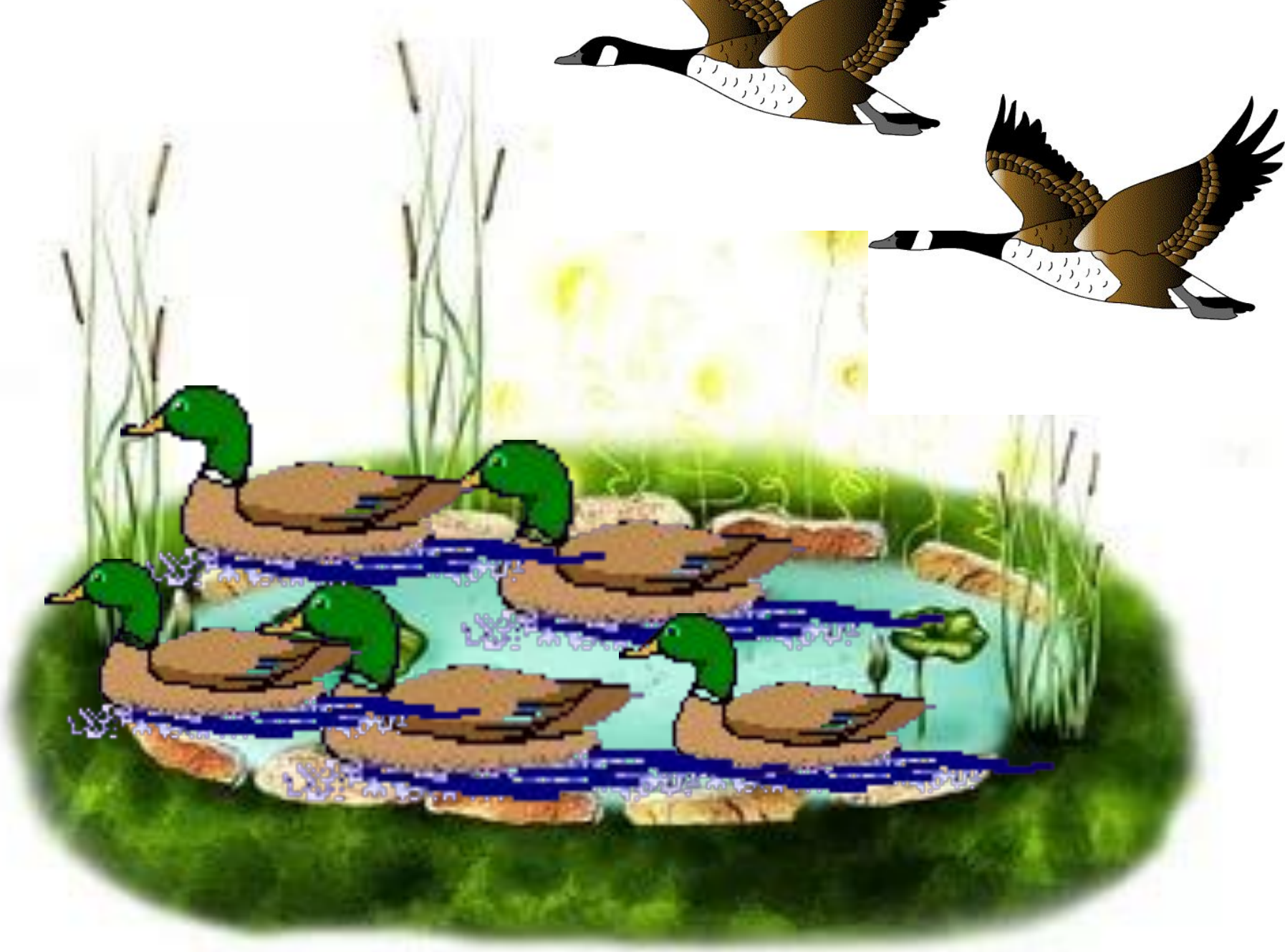

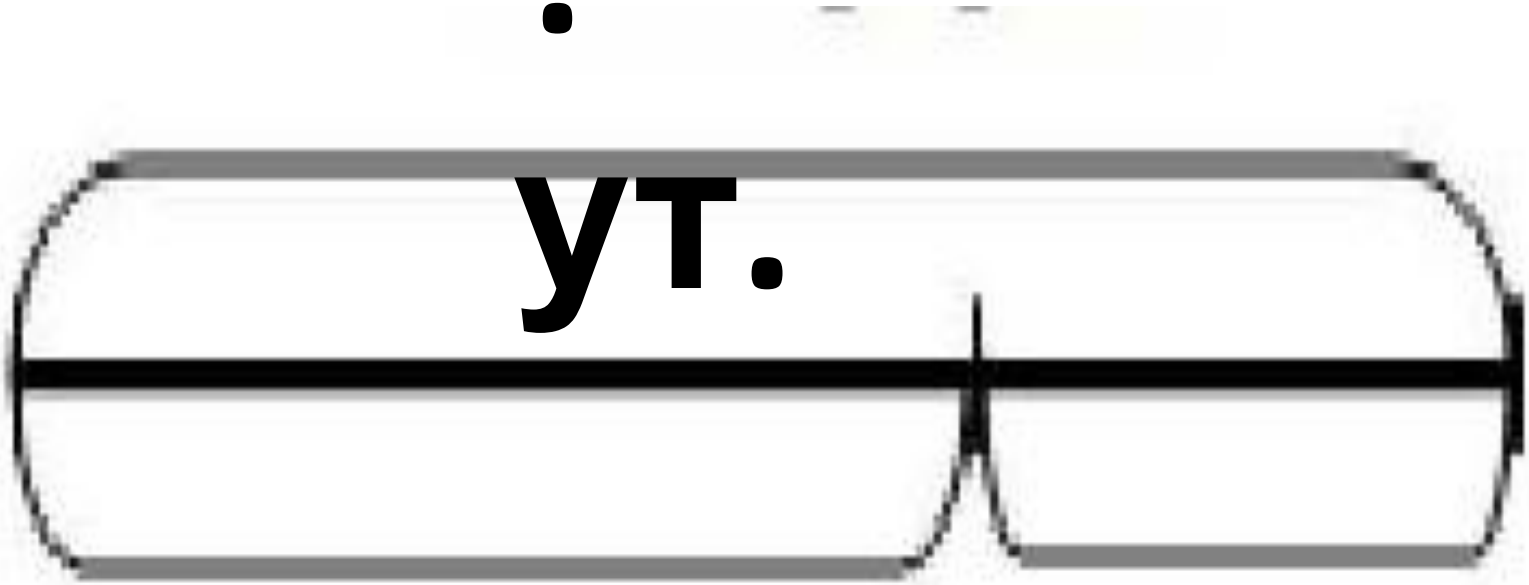

На озере было 5 уток. К ним прилетели ещё 2 утки. Сколько уток стало?

?
ут.
5 ут.
2
ут.

5+2=7(ут.)

Ответ: 7 уток стало.

Задача №8

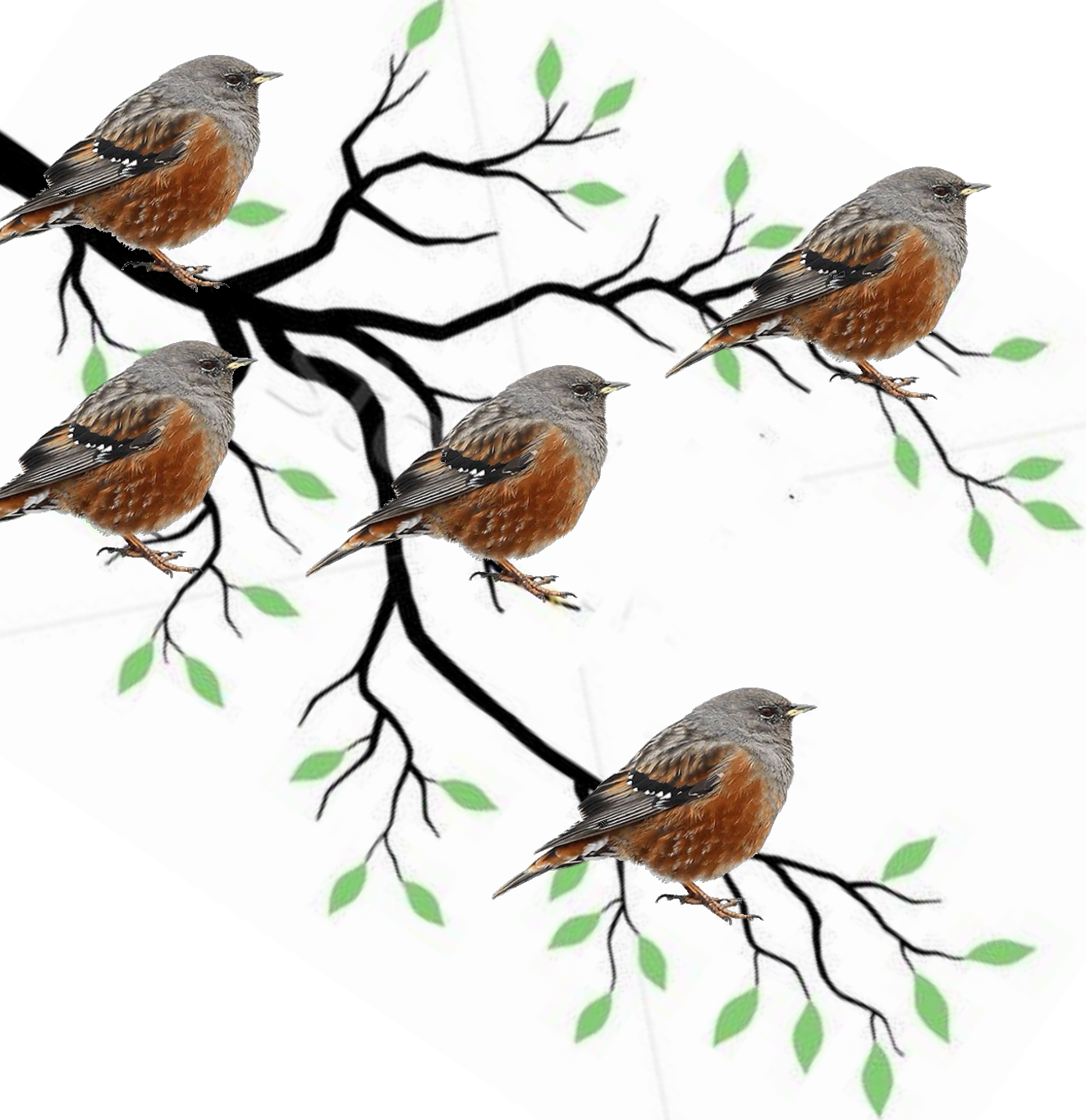

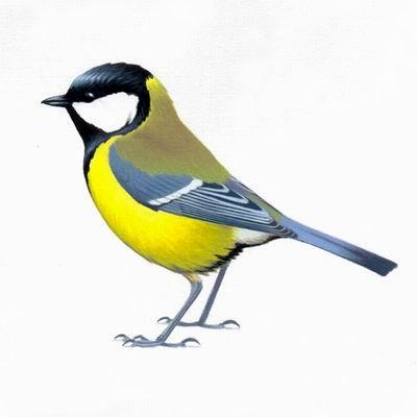

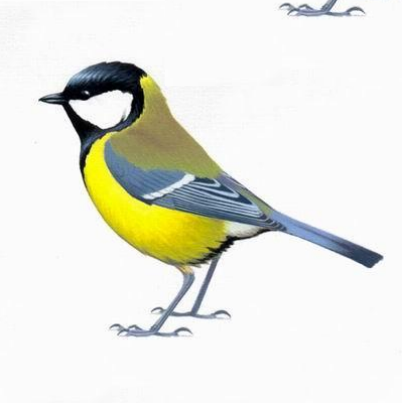

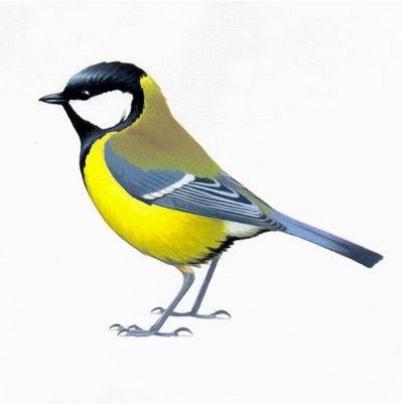

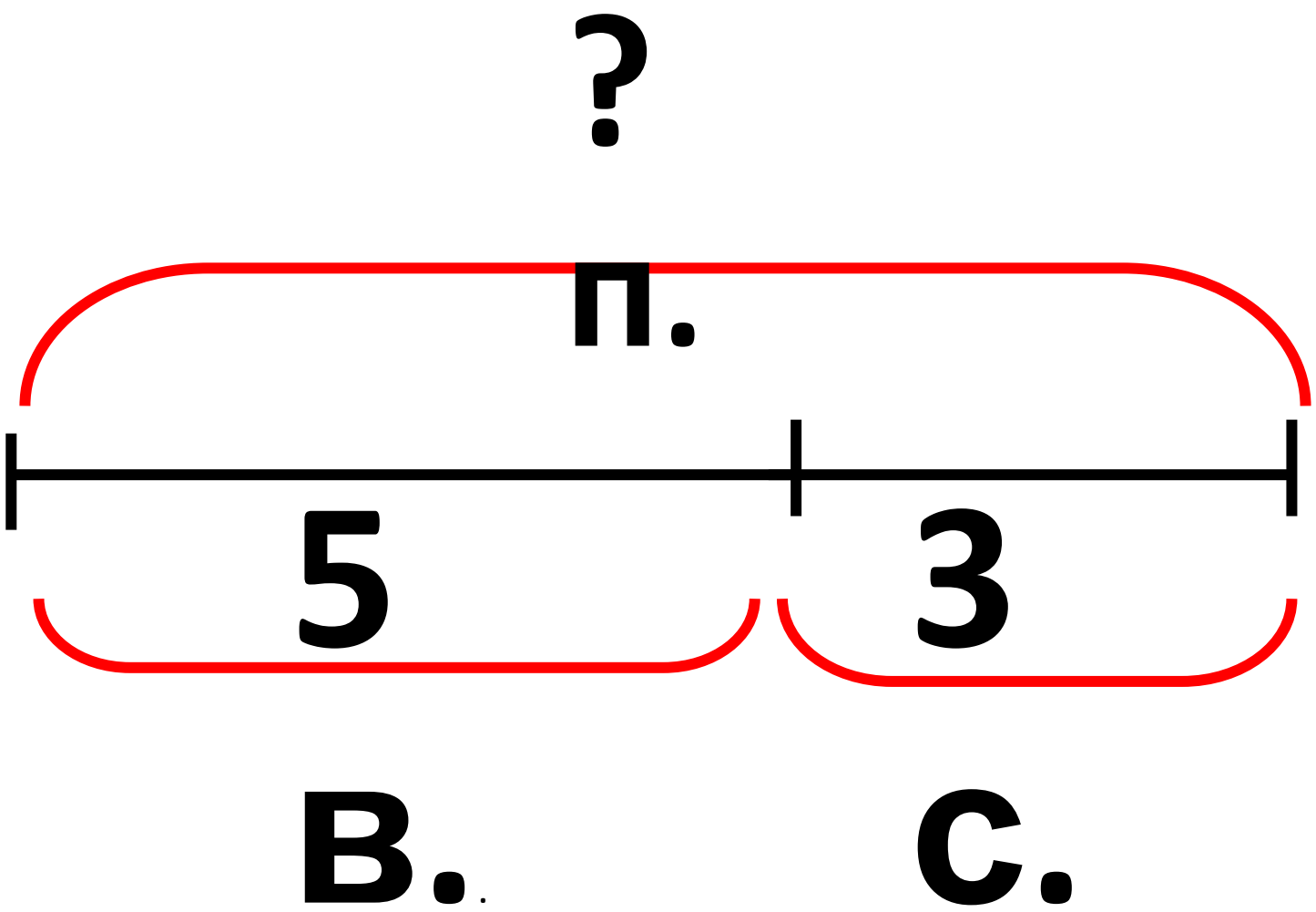

На ветке сидели 5 воробьёв.К ним прилетели 3 синицы.

Сколько птиц

?
П.
5
3
В.
С.

Решение

5+ 3 = 8(п.)

Ответ: 8

птиц стало.

Задача №9

Детям купили 3 кук-лы и 4 машинки.

Сколько всего игрушек купили?

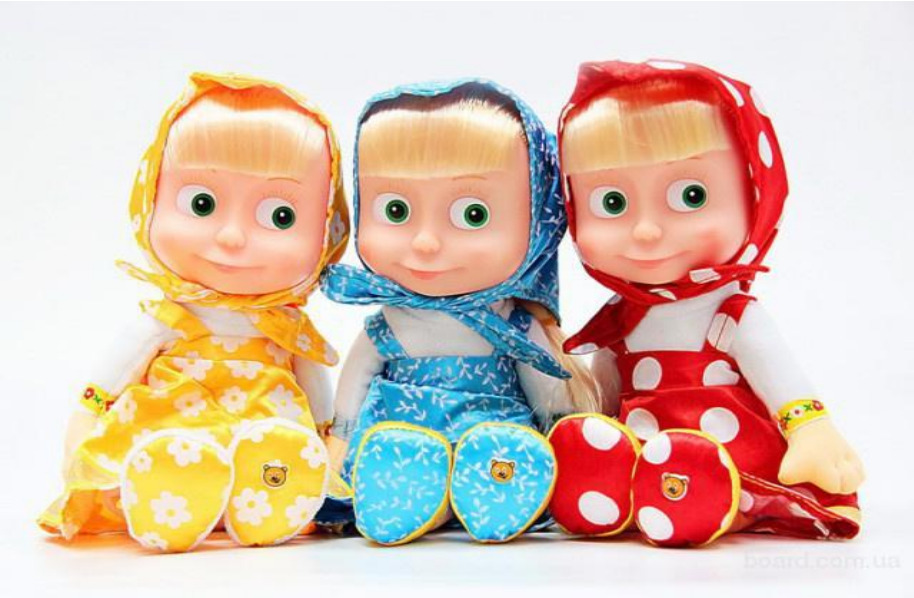

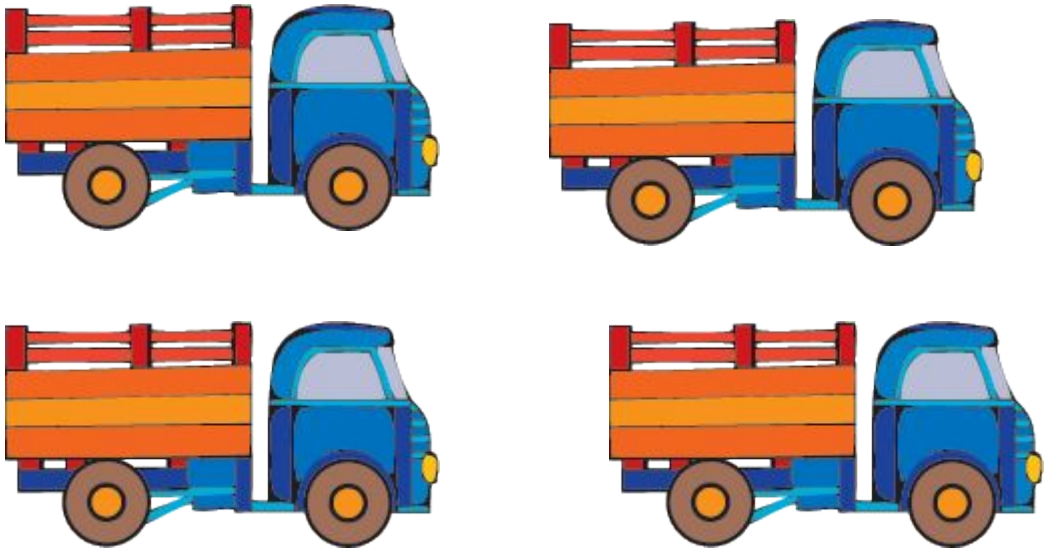

? иг

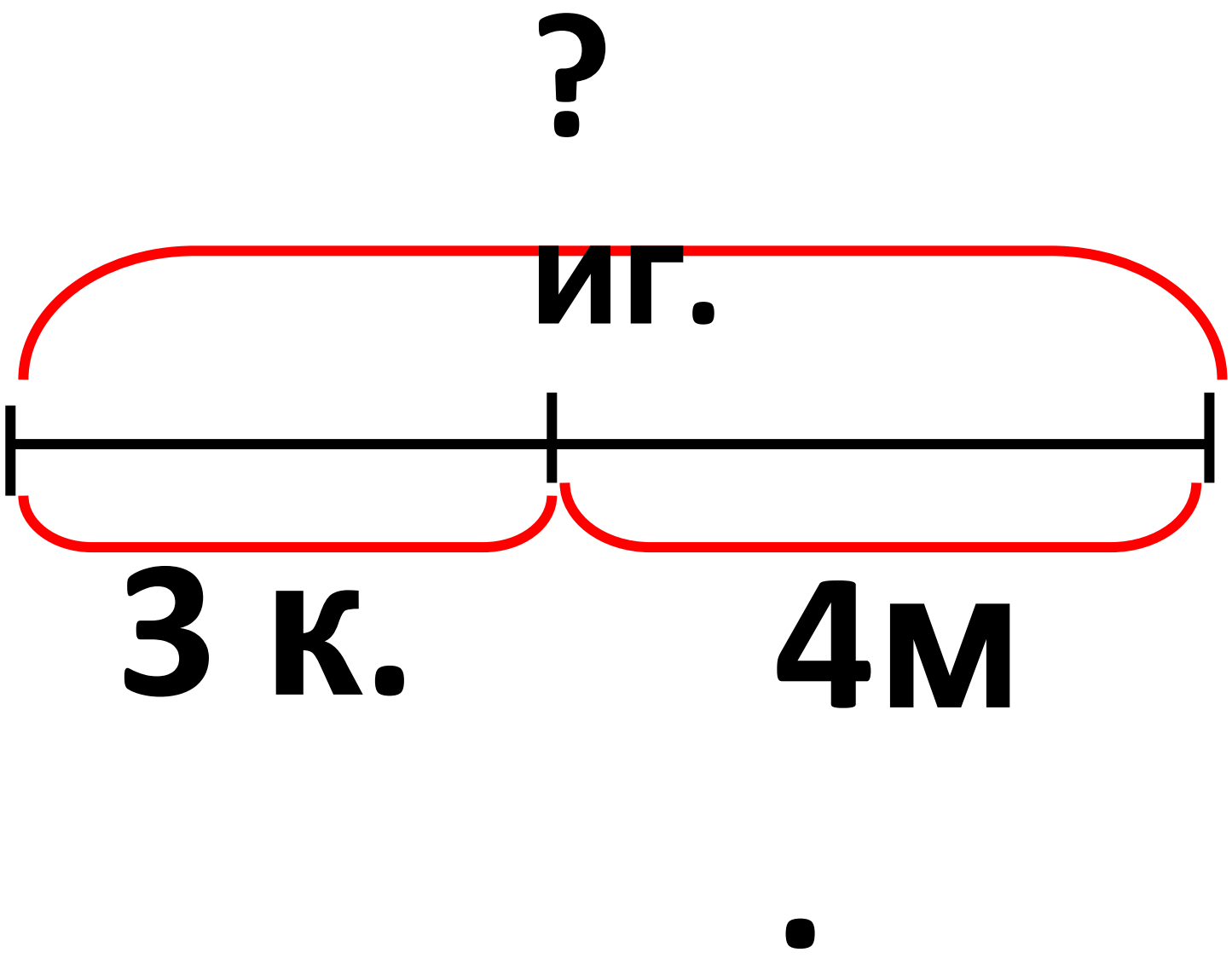
?
иг.
3 к.
4м

.

Решение

3+4=7(иг.)

Ответ:7 игрушек.

Задача №10

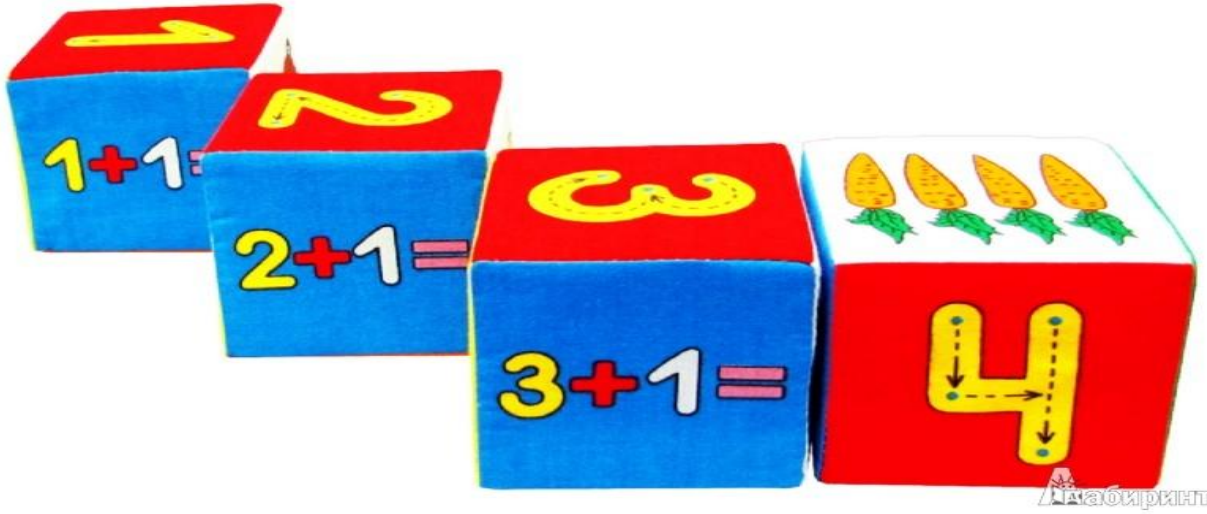

В ящике было 4 ку
бика с числами и
кубиков с буква-
ми. Сколько всего
кубиков в ящике?

1
1+1=
2
2+1=
3
3+1=
4

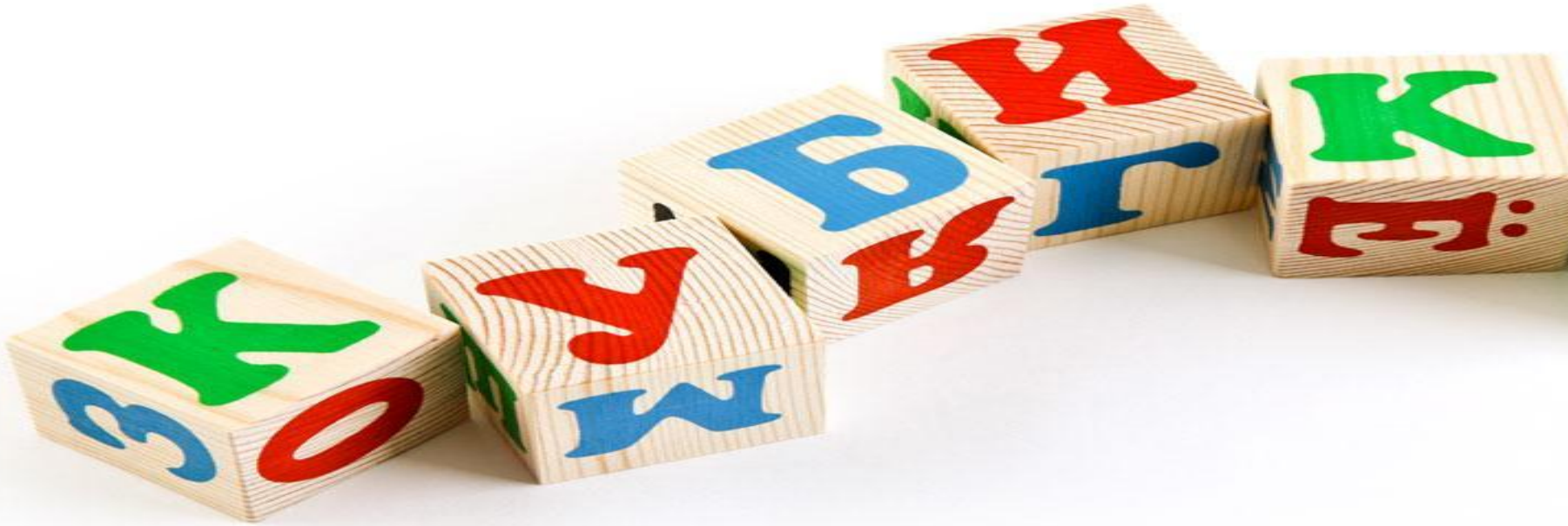

? к.

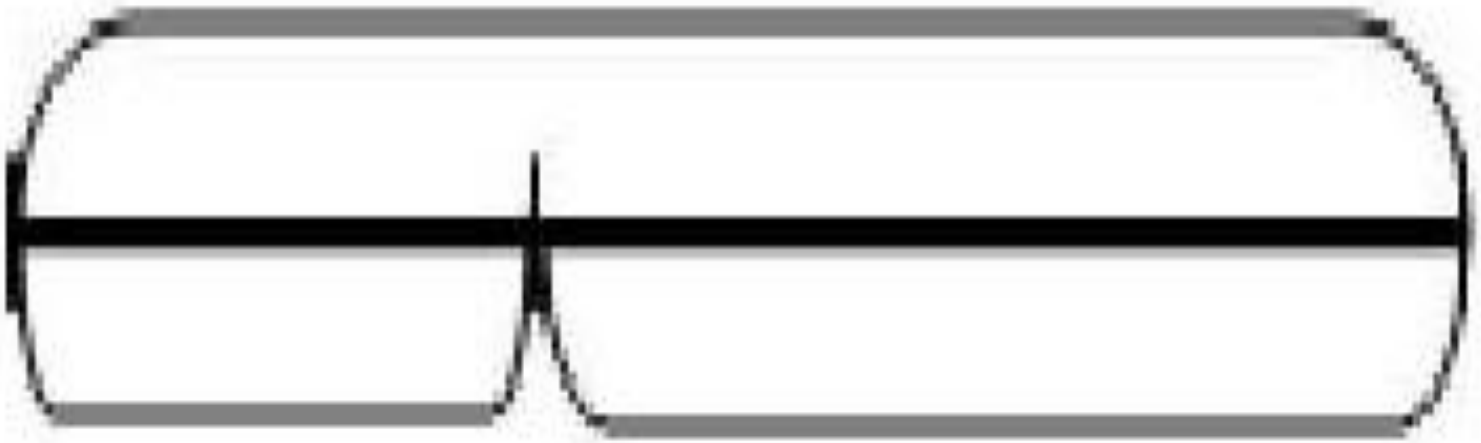

4 к.

5 к.

4+5=9(к.)

Ответ:9 кубиков.

Задача №11

было 5 тюльпанов,а во второй -3 тюльпана.

Сколько всего цветов?

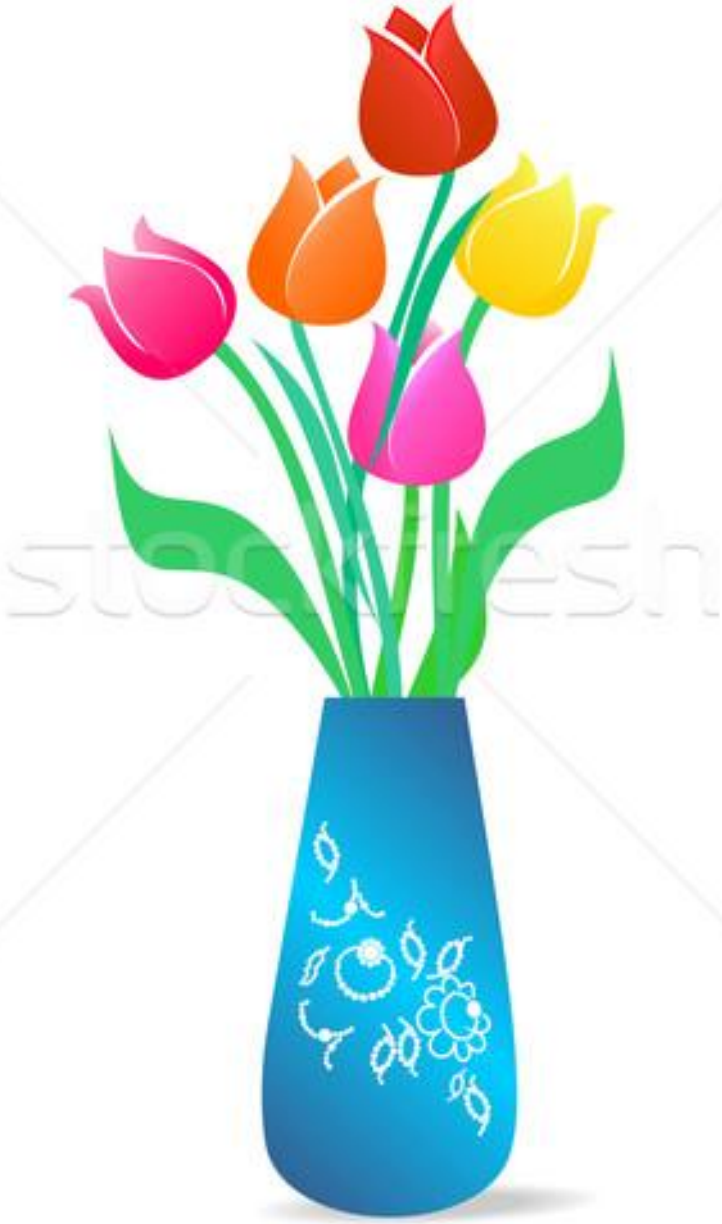
stockfresh

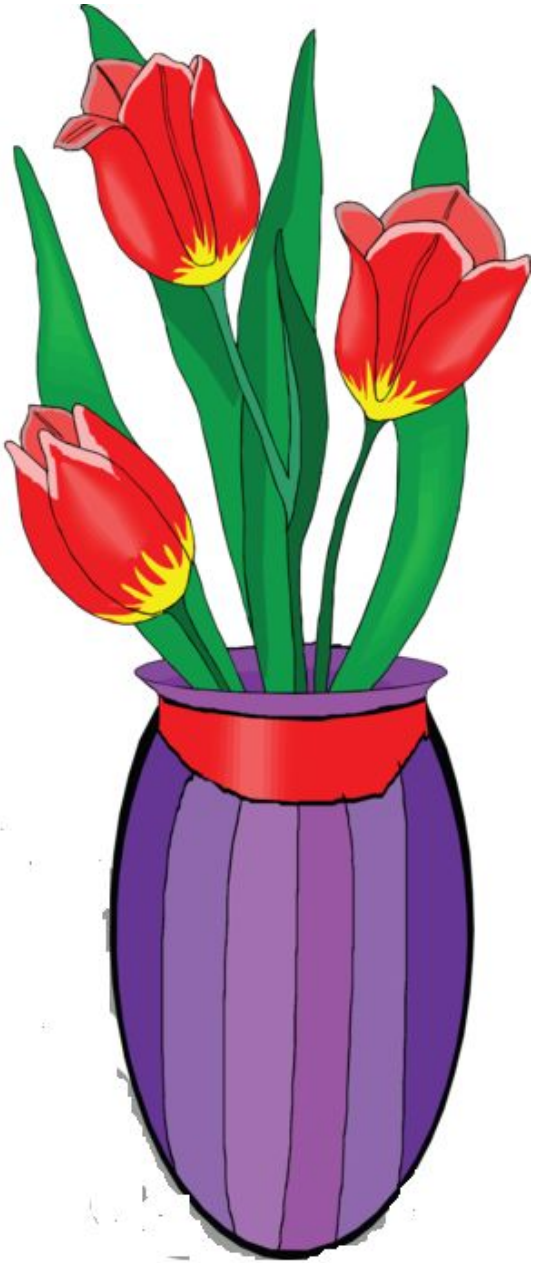

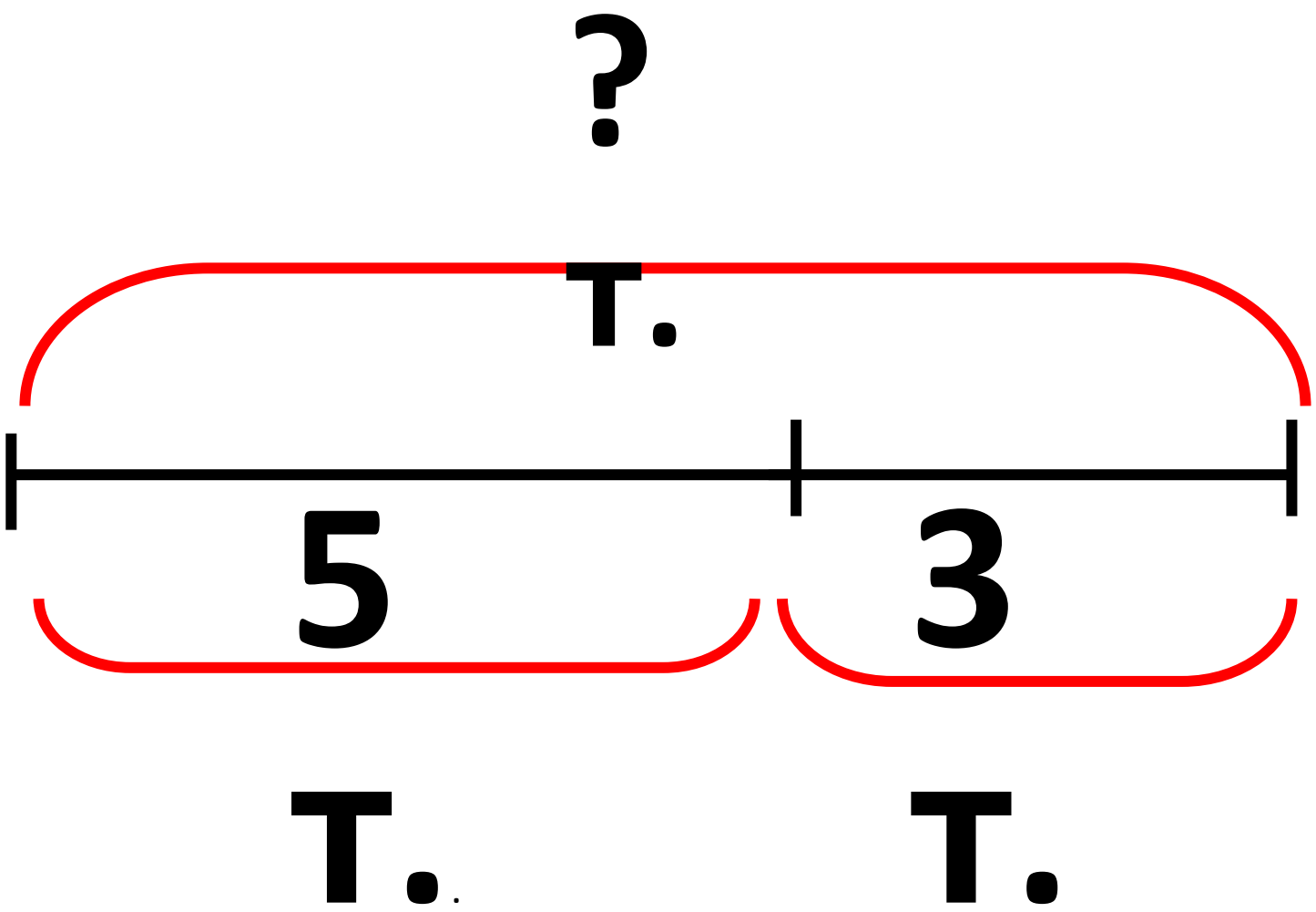
?
T.
5
3
T.
T.

$$5+3=8(ц.)$$

Ответ: 8 цветов.

Задача №12

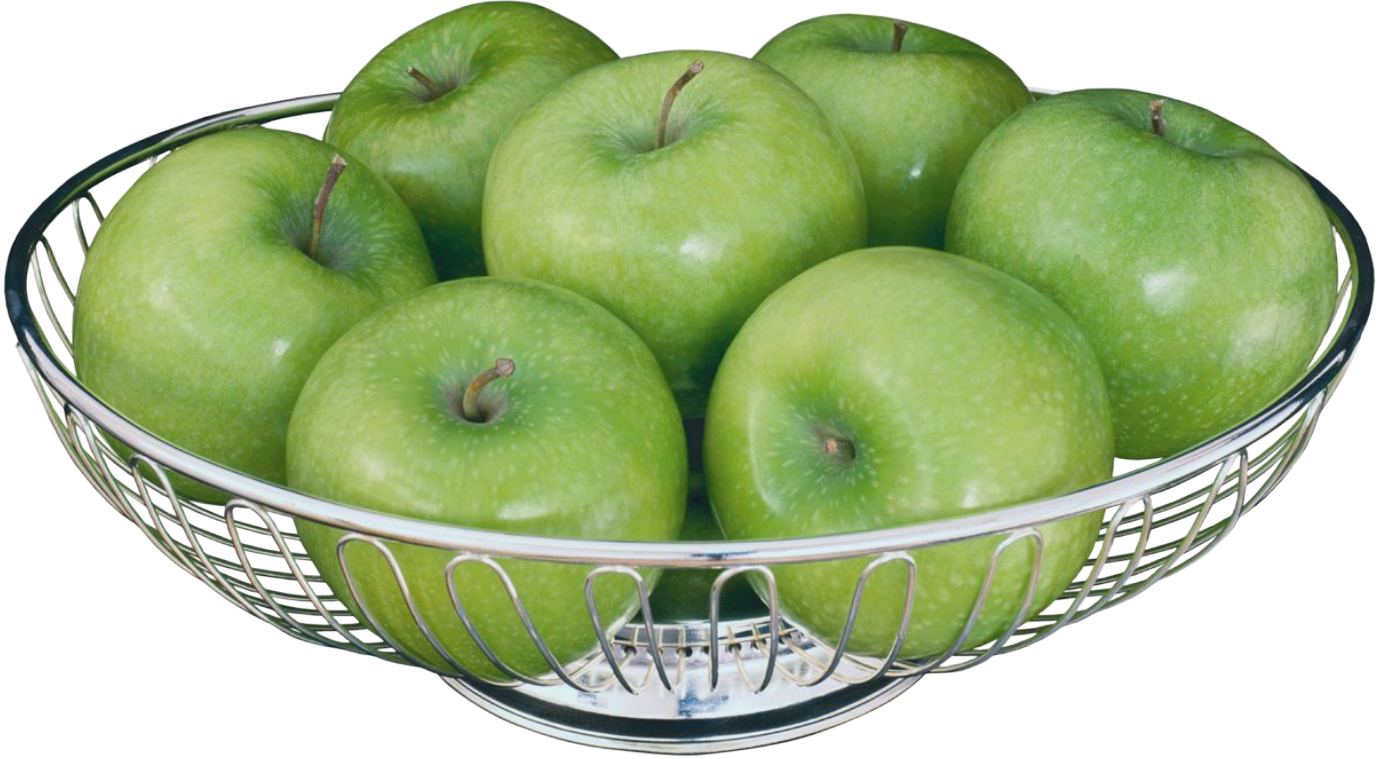

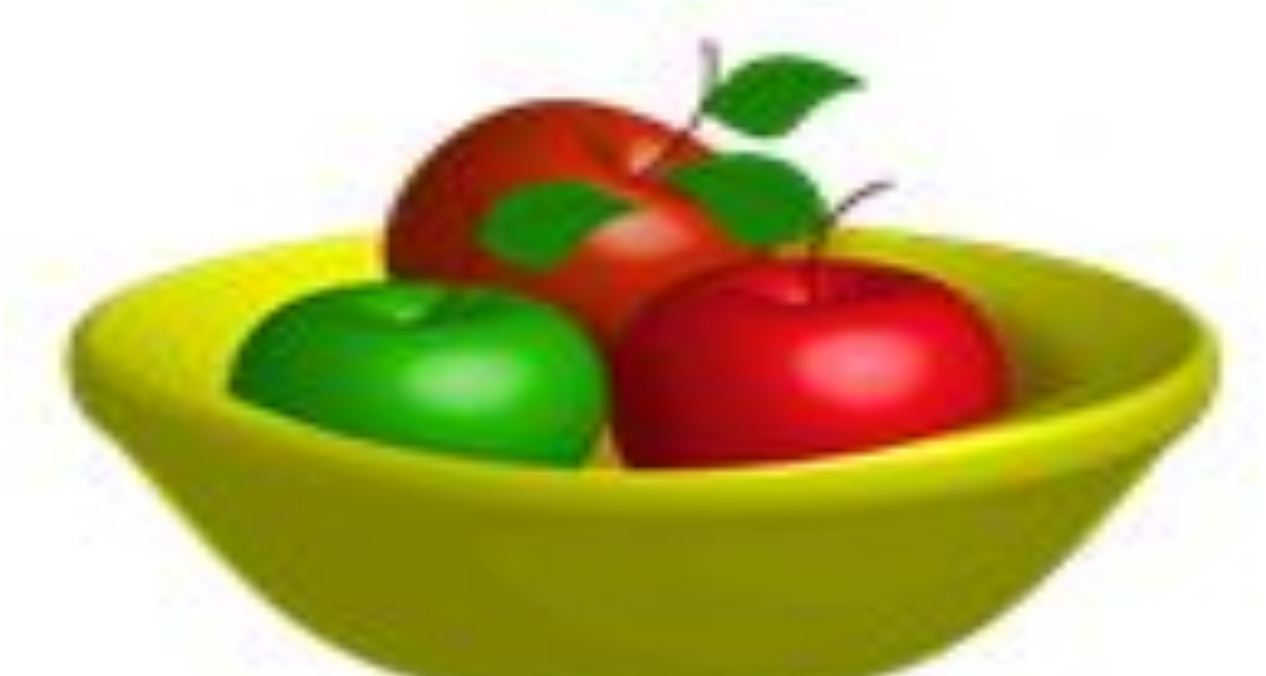

В одной
тарелке было
яблок,
а в другой –
3 яблока

Сколько всего яблок?

?

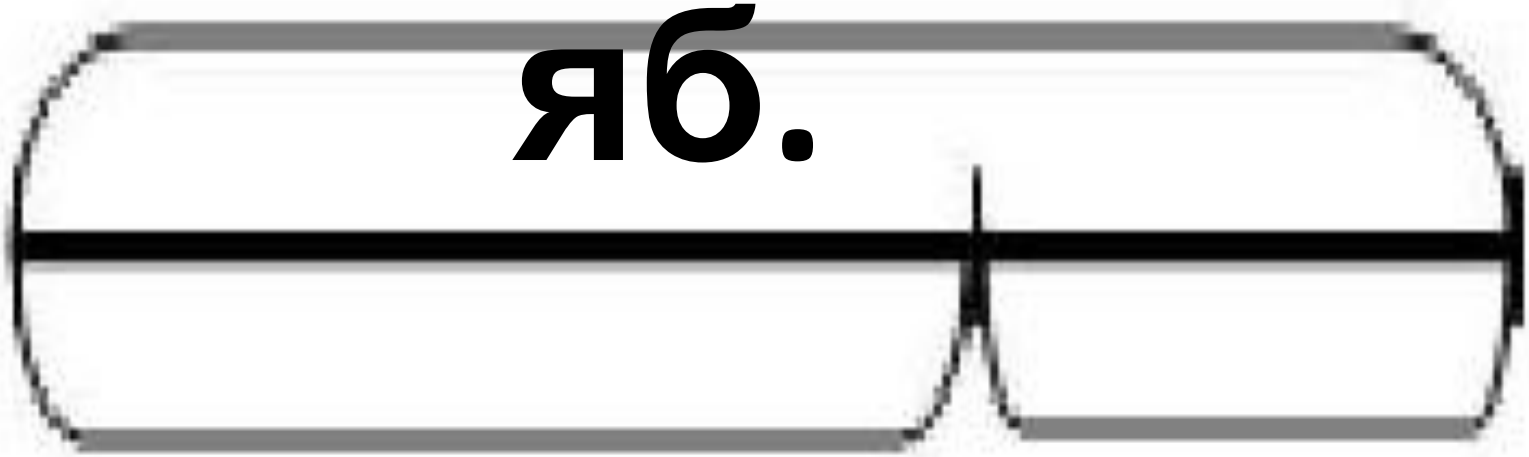

7яб.. 3яб

.

7+3=10(яб.)

Ответ: 10 яблок.

Задача №13

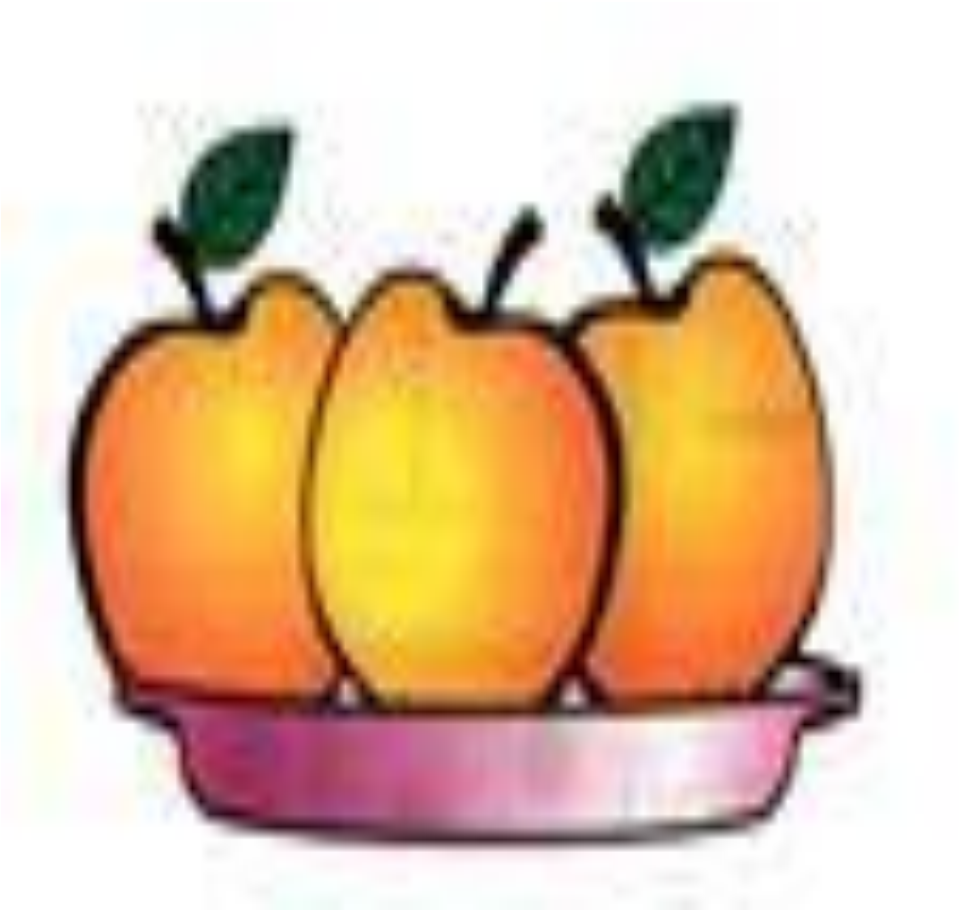

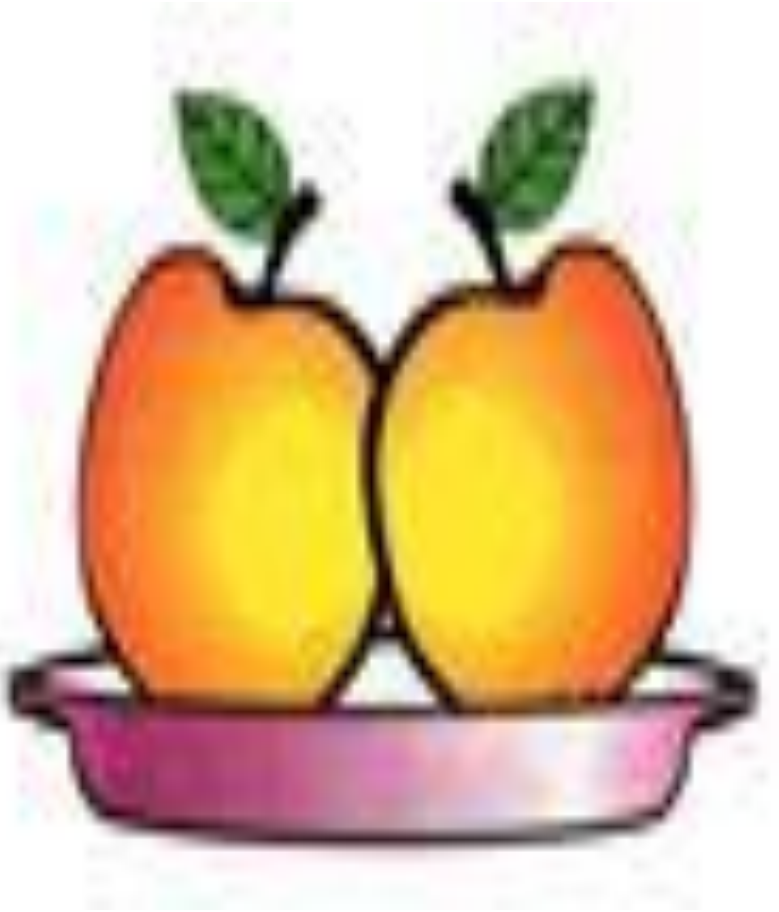

Составьте задачу

3+2=5(яб.)

Ответ: 5 яблок.

Задача №14

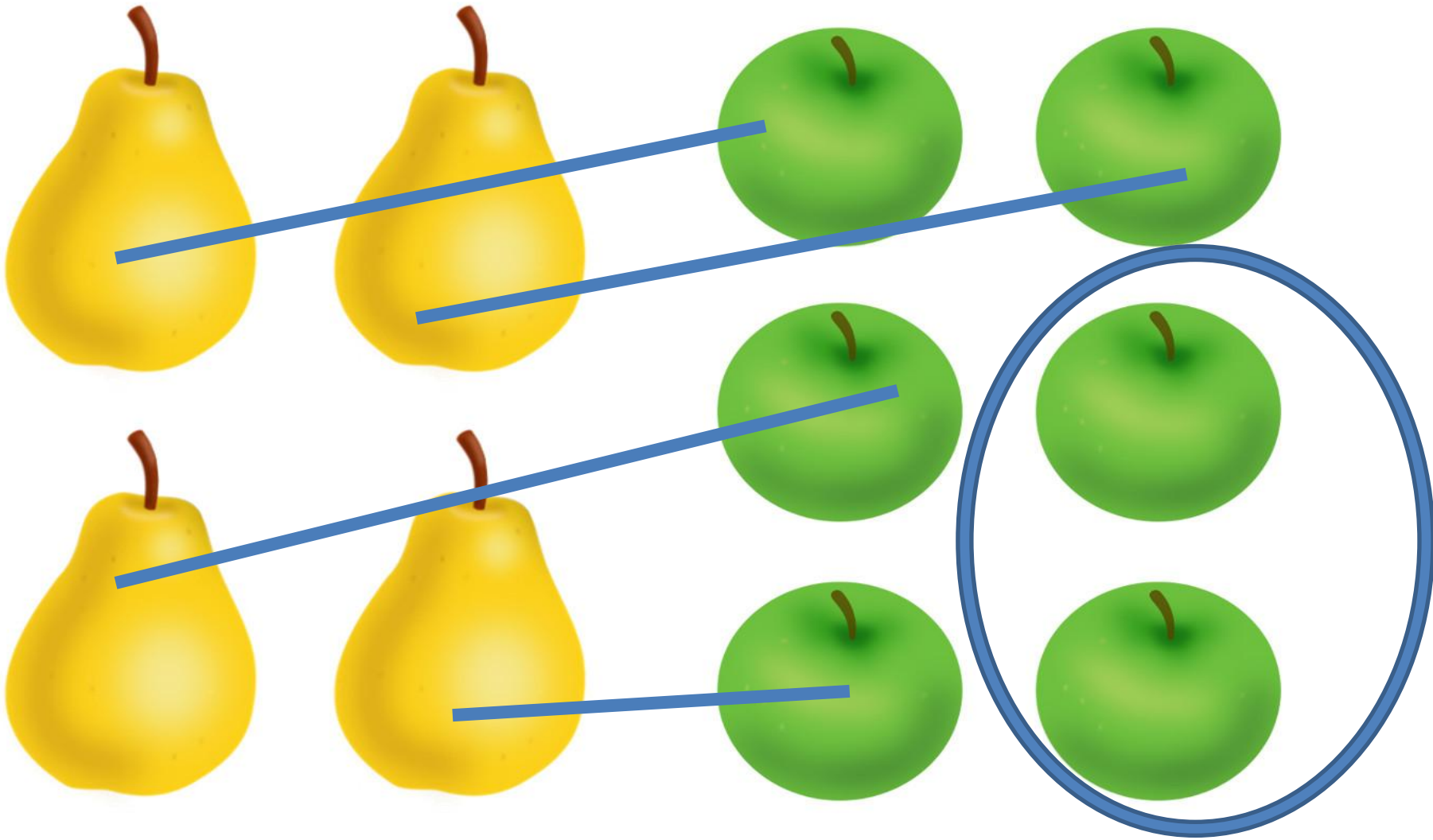

Было 4 груши
и 6 яблок.
На сколько груш
было меньше?

6 – 4 = 2

(г)

Ответ :на 2

груши

меньше

Задача №15

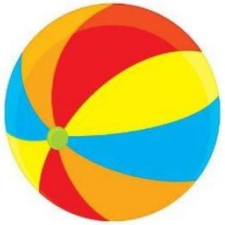

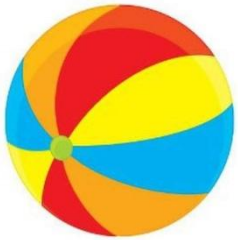

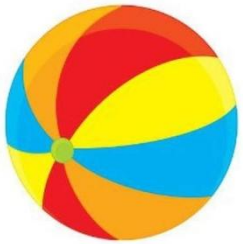

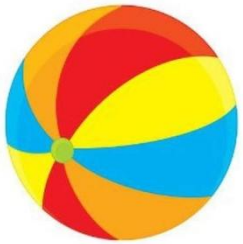

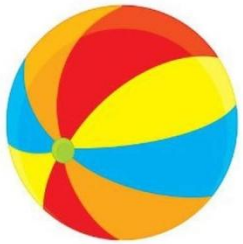

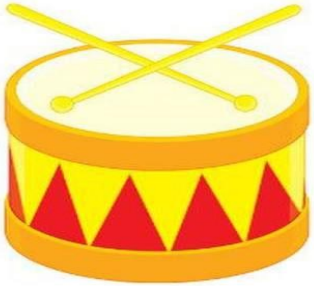

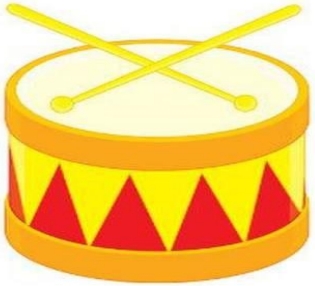

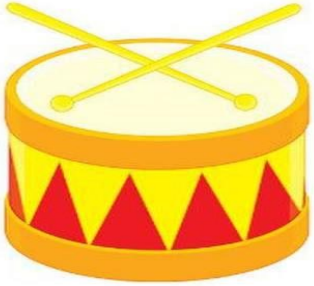

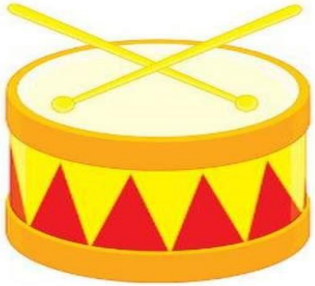

В магазине было 5 мячей, а барабанов 4. На сколько мячей больше?

5-4=1(м.)

Ответ: на 1 мяч больше,чем бар
банов.

Задача №15

Составьте задачу

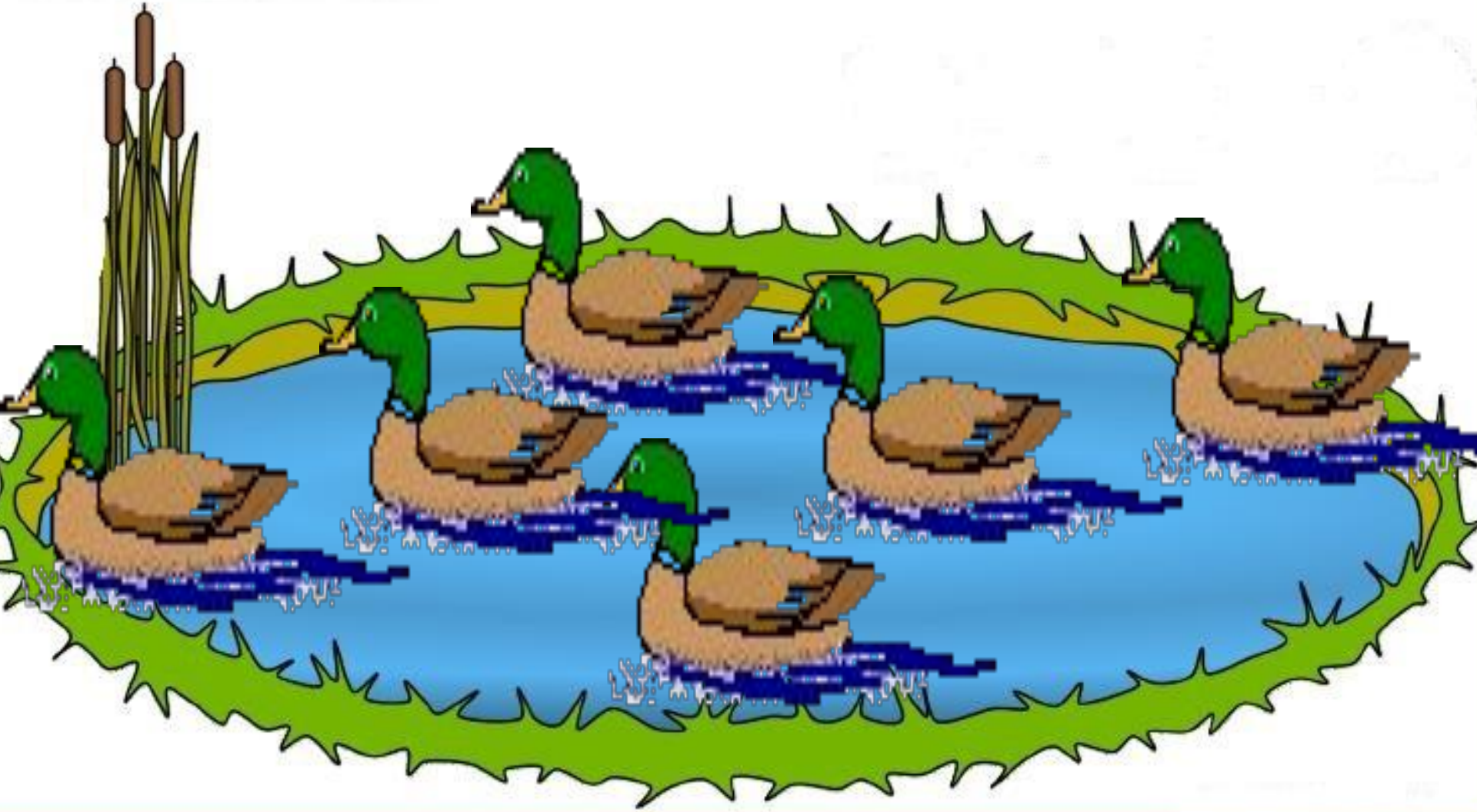

6-2=4(ут.)

Ответ:4 утки