По каким признакам можно сгруппировать данные яблоки?

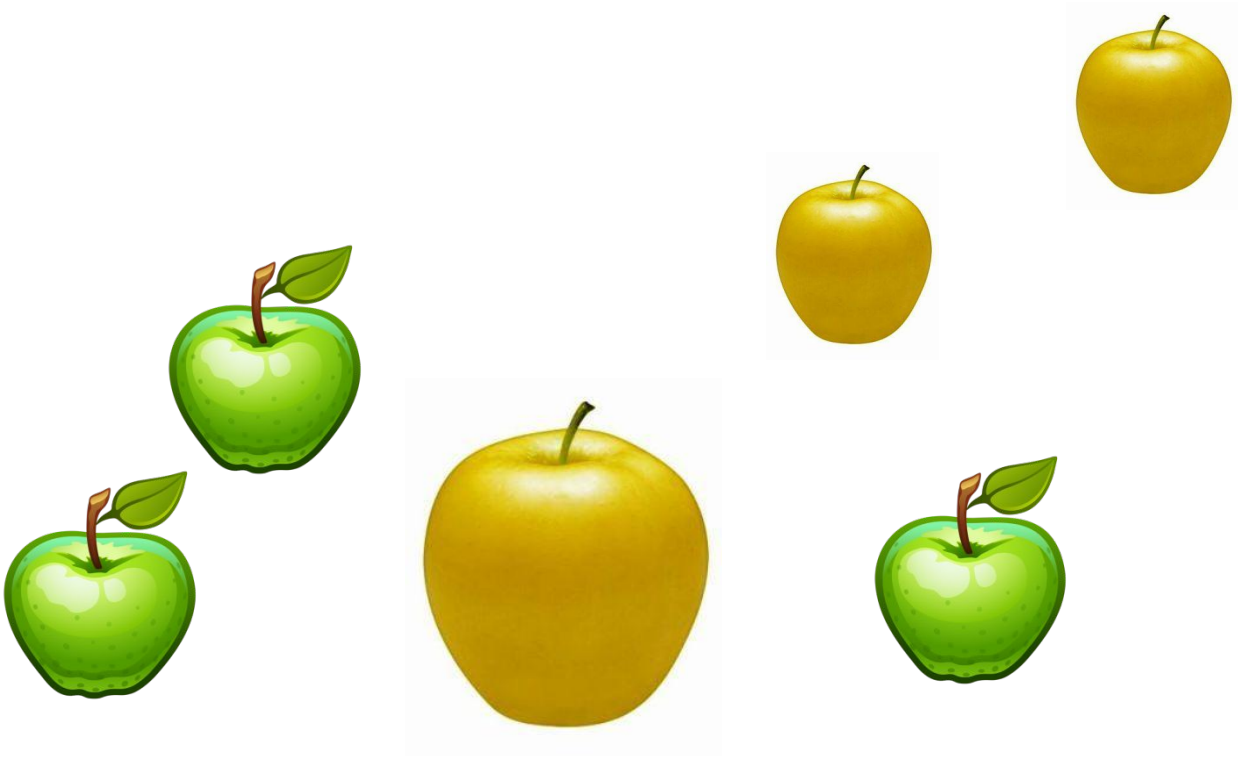

У данных фигур покажите части и целое.

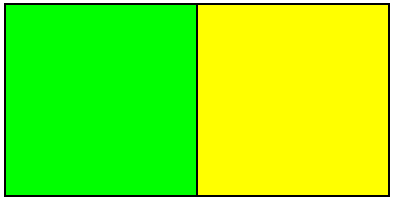

а)

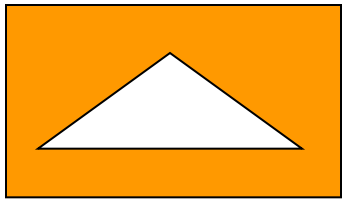

б)

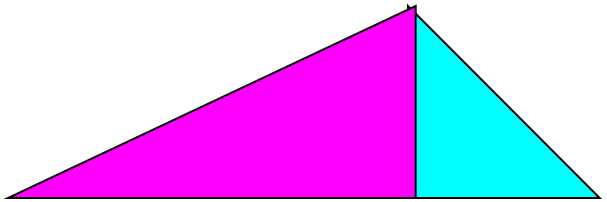

в)

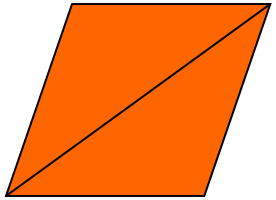

г)

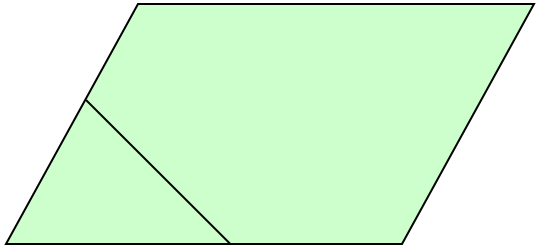

д)

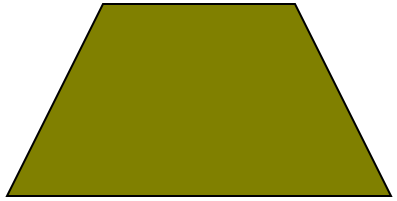

е)

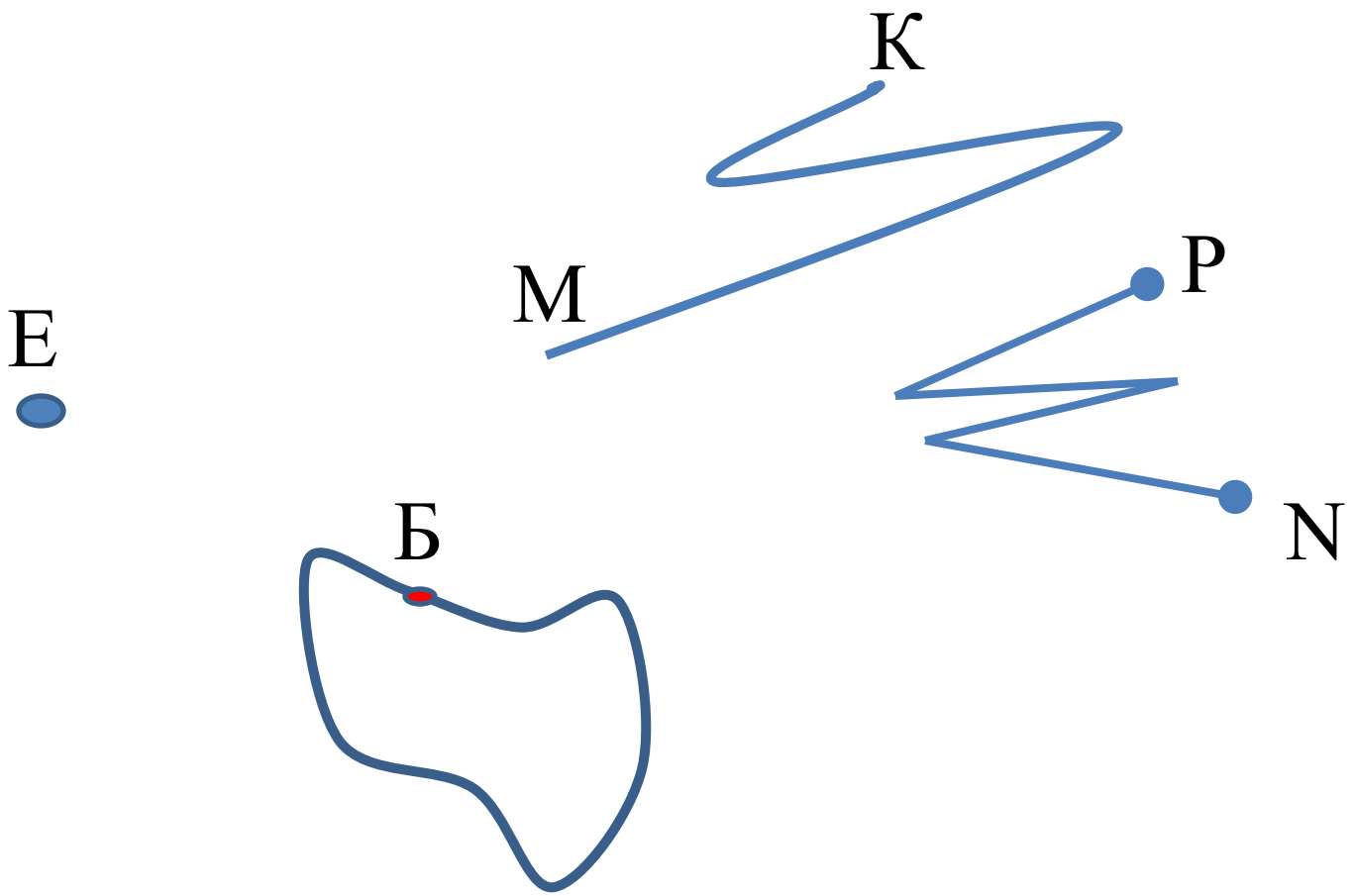
К
М
Р
Е
N
Б

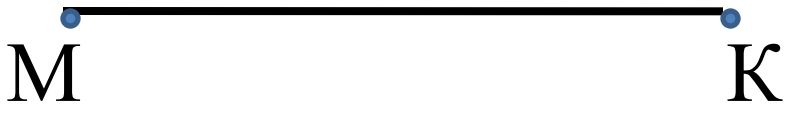

Отрезок- часть прямой, ограниченная двумя точками.

Тема: «Отрезок и его части»

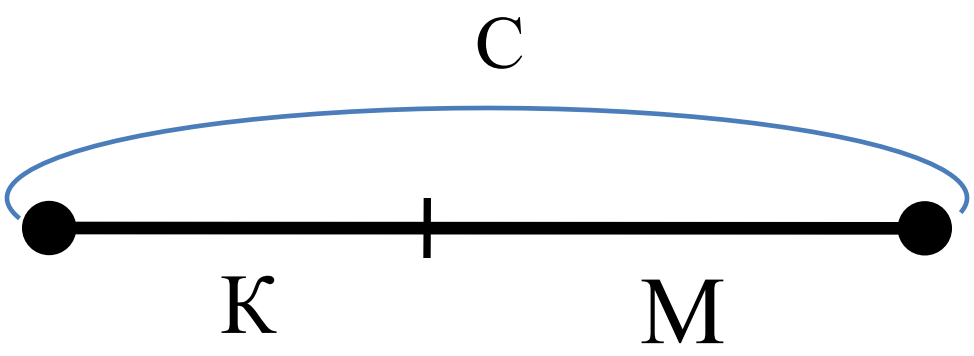

Цели:

- Научиться строить отрезок
- Научиться находить части отрезка

М + К = С

К + М = С

С – К = М

С + М = К

С – М = К