Тема: *Правильные и неправильные дроби*

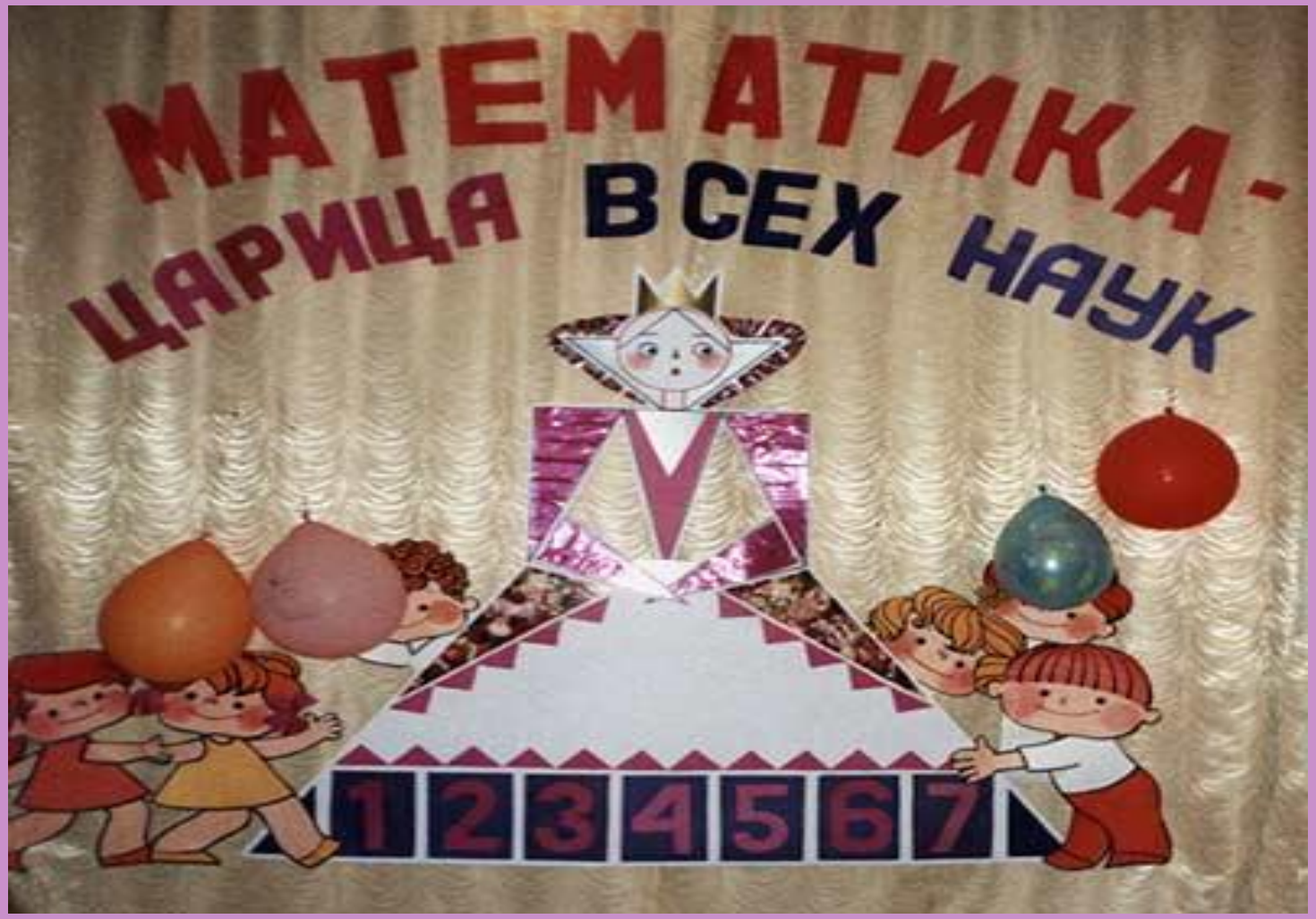
МАТЕМАТИКА-
ЦАРИЦА ВСЕХ НАУК
1 2 3 4 5 6 7

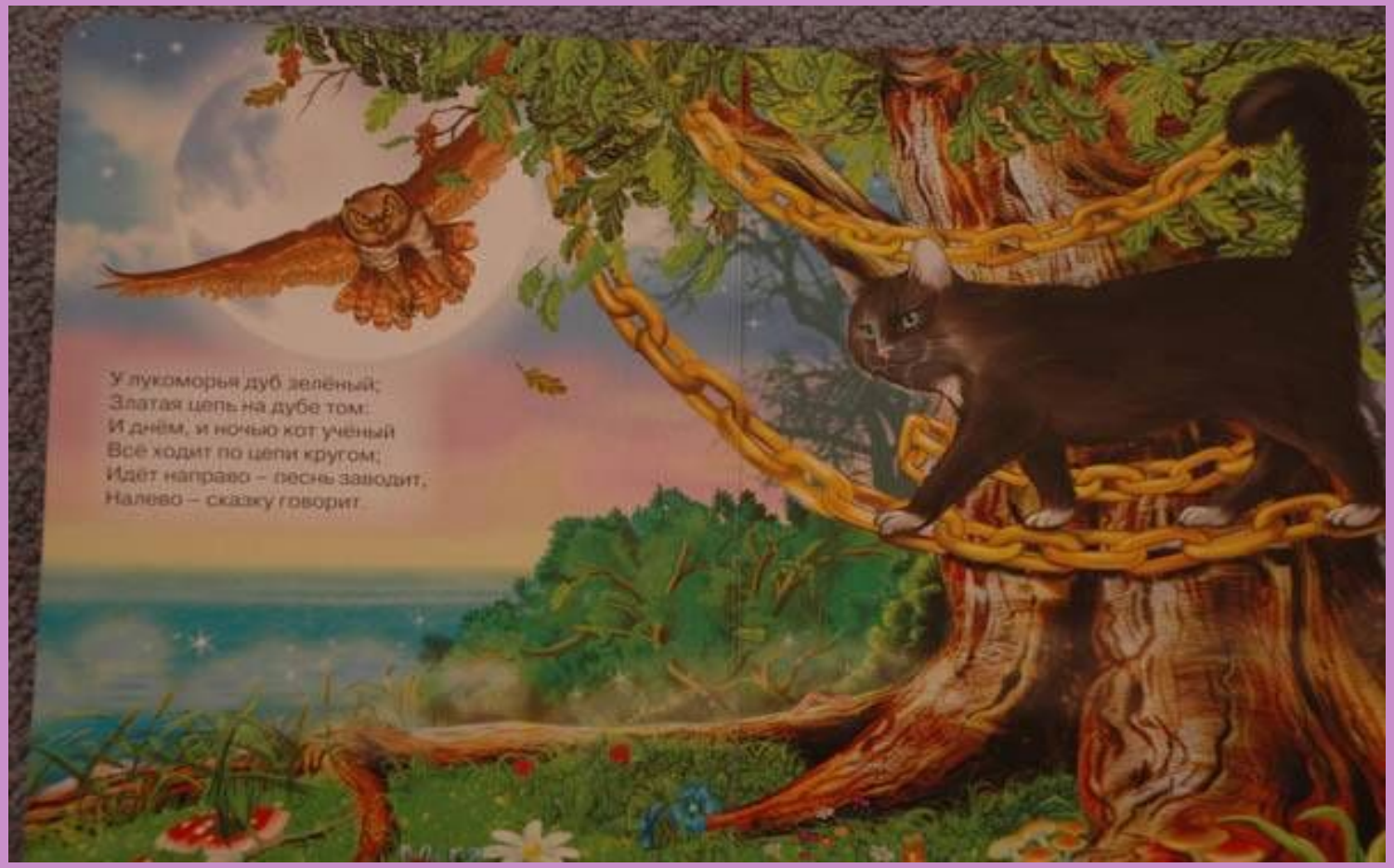
У лукоморья дуб зелёный;
Златая цепь на дубе том:
И днём, и ночью кот учёный
Всё ходит по цепи кругом;
Идёт направо – песнь заводит,
Налево – сказку говорит

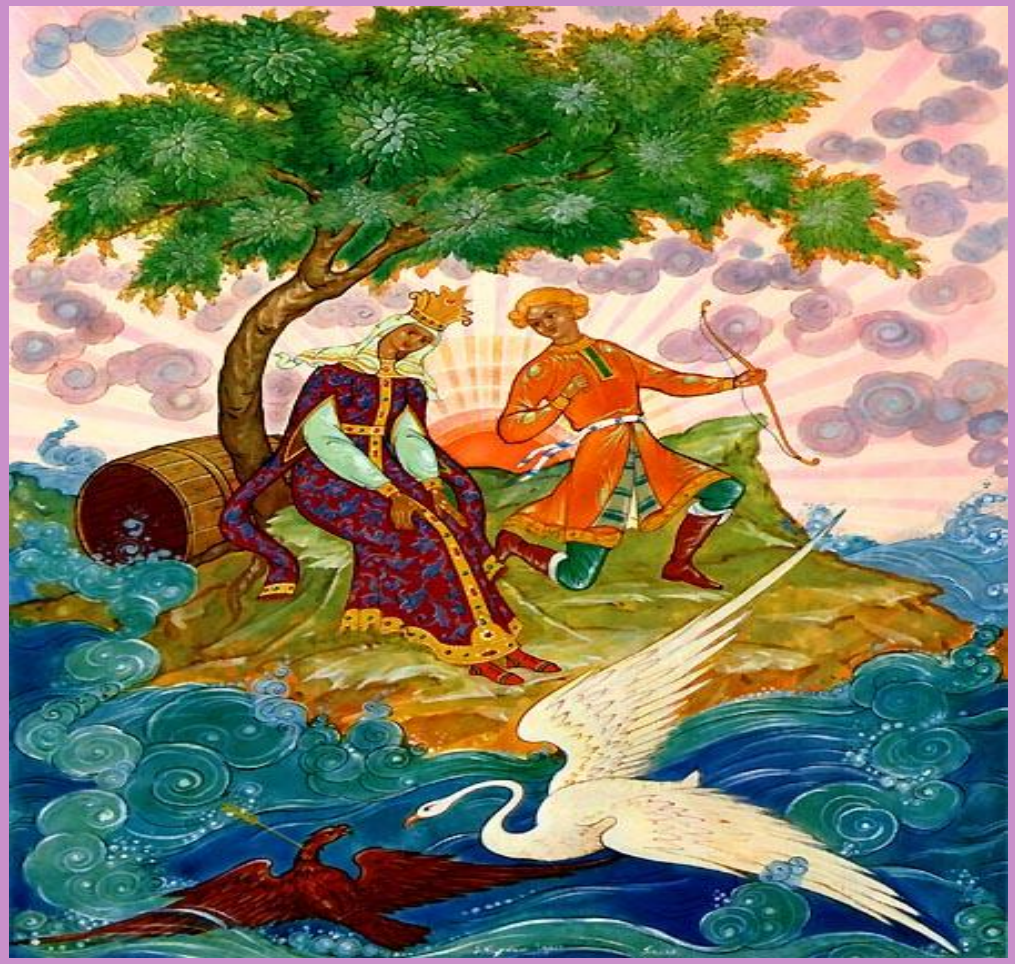

Решите задачи

1) У белки 80 орехов, она сгрызла 5/20. Сколько орехов она сгрызла?
2) На свадьбе у царя Салтана было 800 гостей. 3 % - дети. Сколько детей присутствовало на свадьбе?
3) Гвидон был за морем 60 минут. Из них 15 минут ушло на полёт. Какая часть времени ушла на полет?

Взаимопроверка

$$20, 24, \frac{15}{60}$$

Слова - опоры

Познакомиться с понятиями

Определить отличия

Цель урока:

- познакомиться с понятиями правильная и неправильная дробь;

-определить отличие правильной дроби от неправильной.

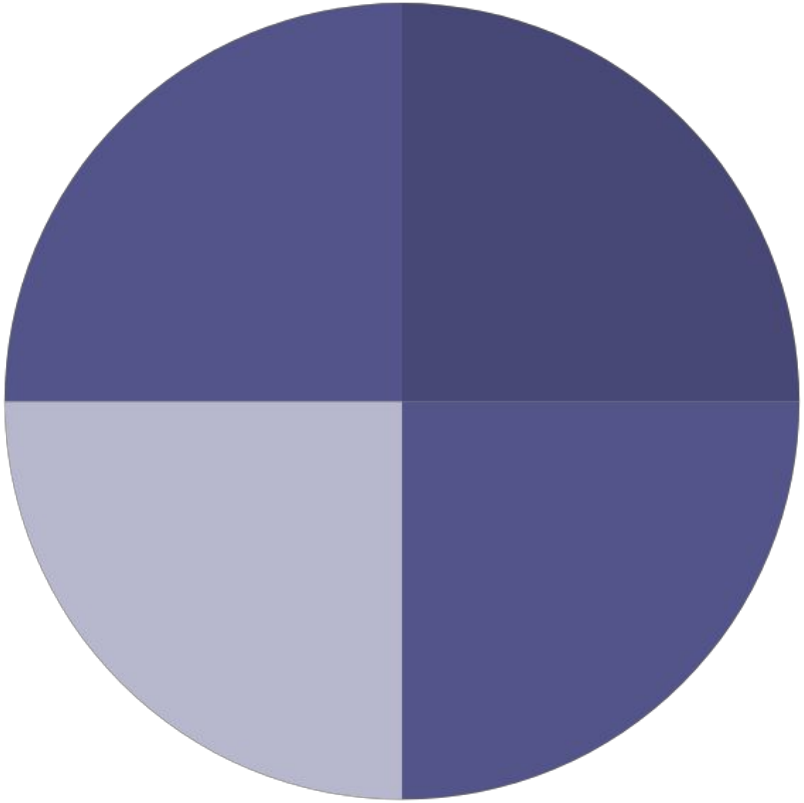

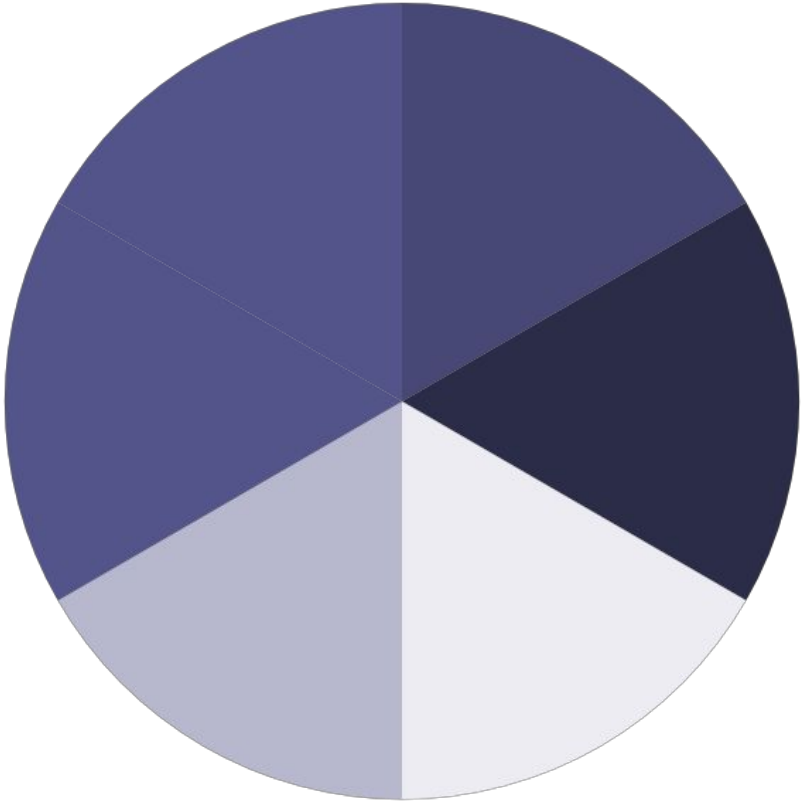

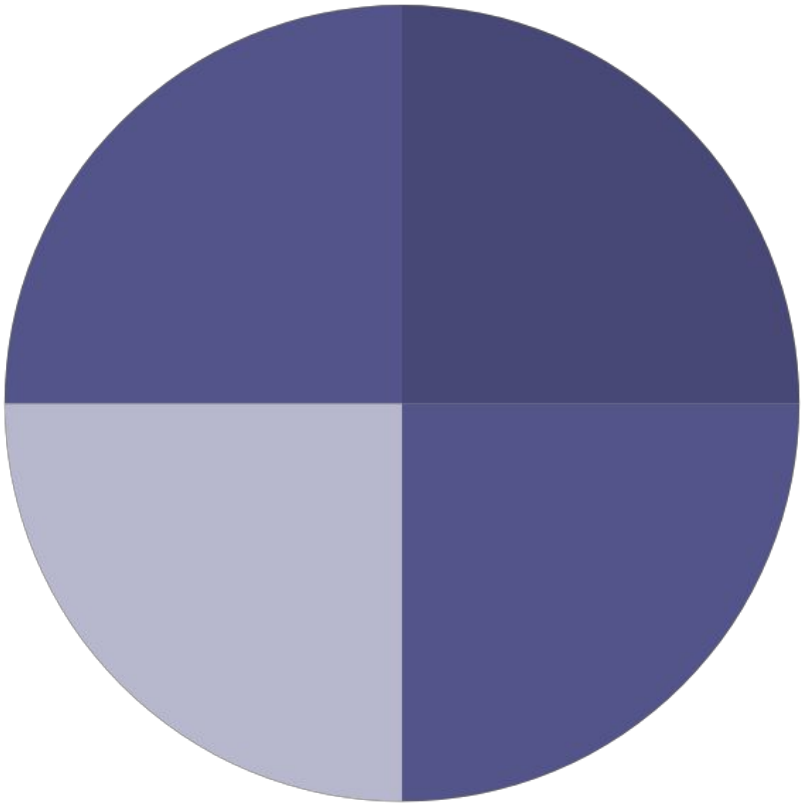

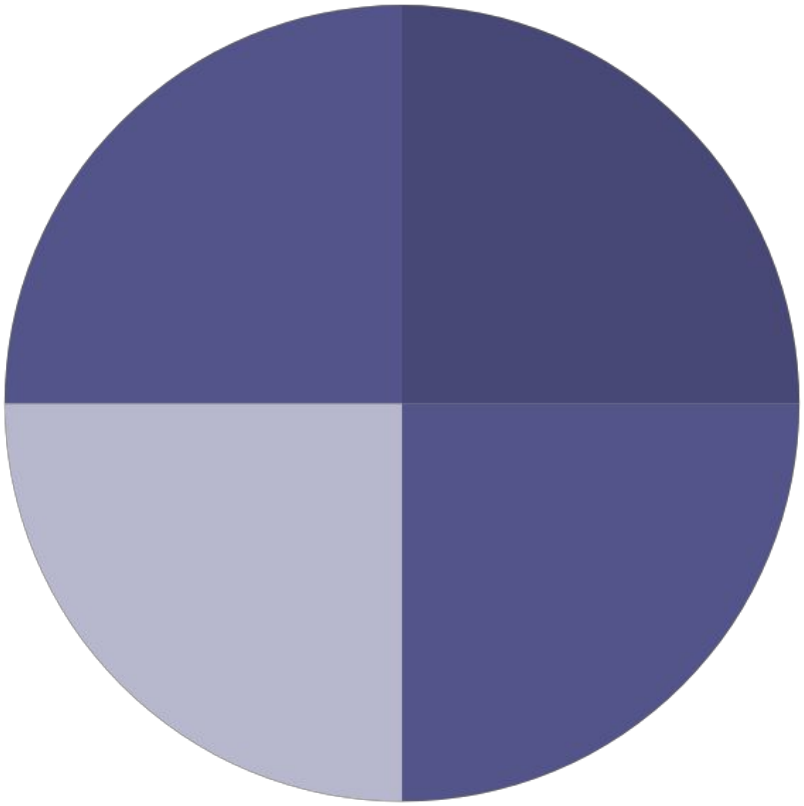

Правильные дроби	Неправильные дроби

Правильные дроби	Неправильные дроби
	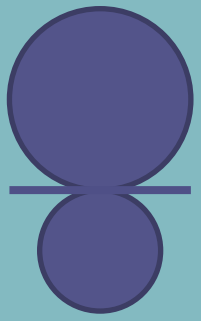

Правильные дроби	Неправильные дроби
	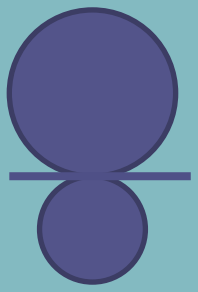 > 1

Вывод:

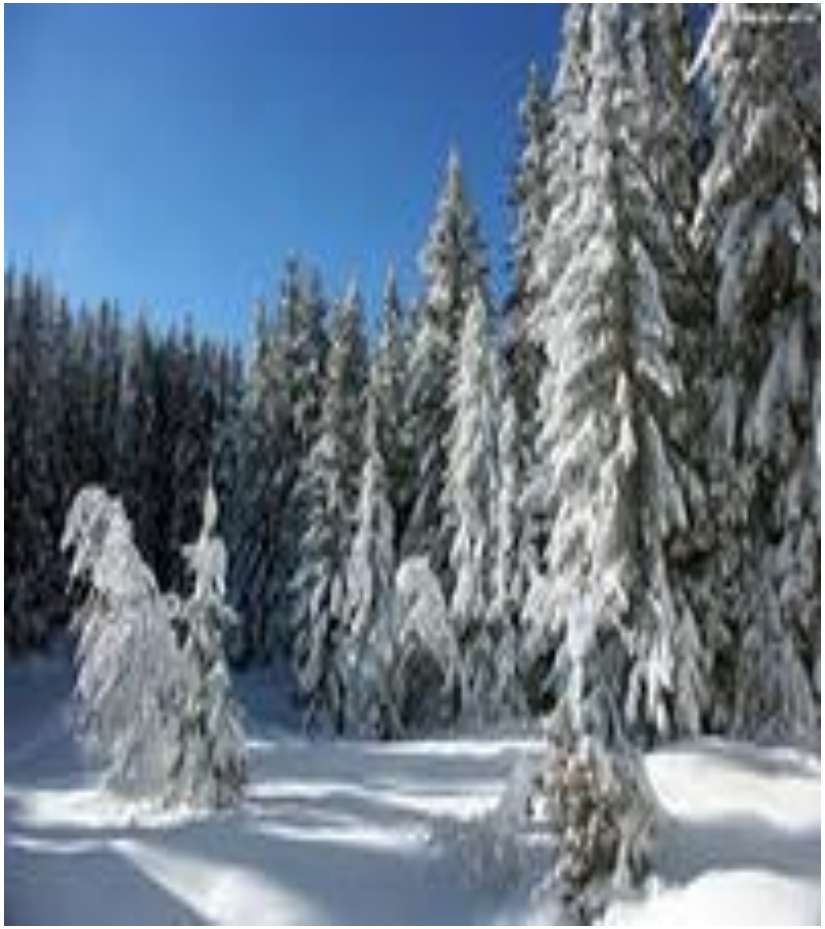

Неправильной называется дробь, у которой числитель больше знаменателя и дробь больше 1

сей

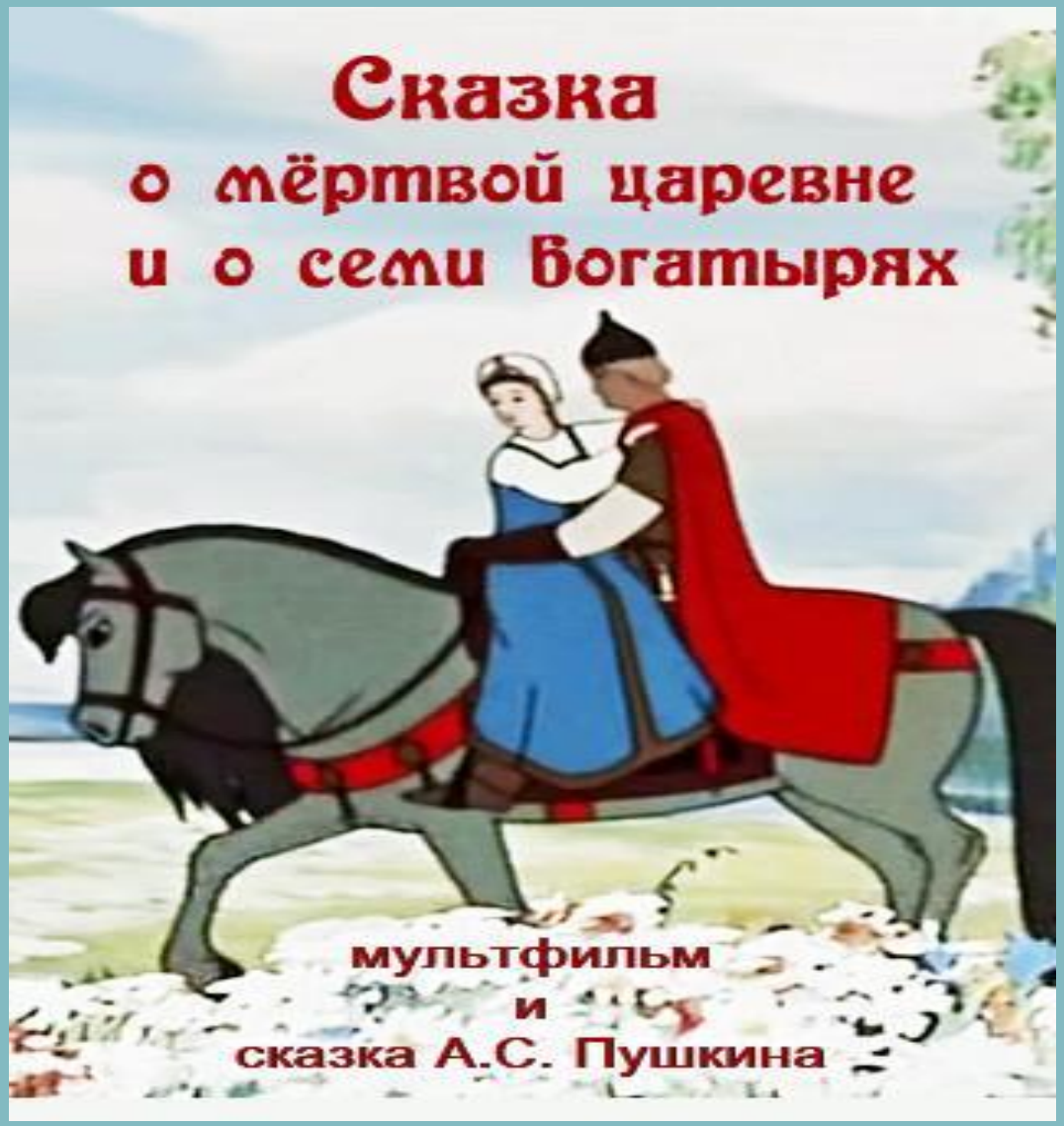
Сказка
о мёртвой царевне
и о семи богатырях
мультфильм
и
сказка А.С. Пушкина

Правильные дроби	Неправильные дроби
	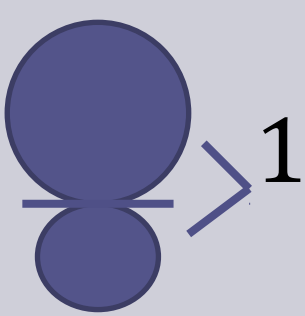 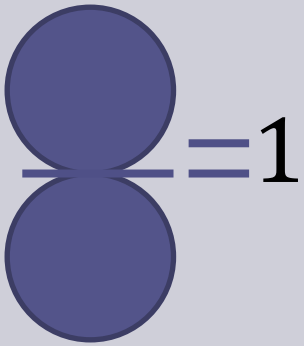

Вывод:

у неправильной дроби числитель больше или равен знаменателю, а дробь больше или равна 1.

Вывод:

у правильной дроби числитель меньше знаменателя и дробь меньше 1.

Правильные дроби	Неправильные дроби
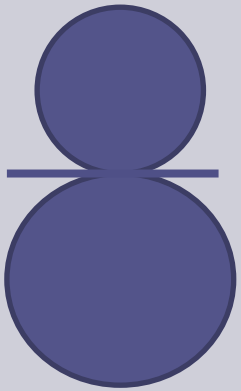 < 1	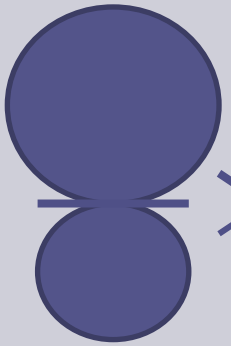 > 1 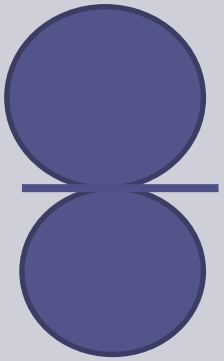 $= 1$

Разделите дроби на две группы.

$$\frac{2}{7}, \frac{5}{9}, \frac{3}{7}, \frac{4}{7}, \frac{9}{9}, \frac{7}{9}, \frac{7}{7}, \frac{9}{7}, \frac{11}{7}, \frac{12}{9}$$

Правильные дроби

$$\frac{2}{7}, \frac{5}{9}, \frac{3}{7}, \frac{4}{7}, \frac{7}{9}$$

неправильные дроби

$$\frac{9}{9}, \frac{7}{7}, \frac{9}{7}, \frac{11}{7}, \frac{12}{9}$$