Санкт – Петербургское государственное бюджетное учреждение центр для детей – сирот и детей, оставшихся без попечения родителей «Центр содействия семейному воспитанию №15»

ЗАНЯТИЕ ПО ФЭМП № 13 для детей 5-6 лет с ЗПР

ТЕМА: Образование числа 3.

Автор презентации: учитель – дефектолог, логопед Синякова Нина Викторовна

ЦЕЛИ:

- Учить детей выделять три предмета из множества по слову;
- закреплять на практике состав числа 3;
- Формировать понятие о числовом ряде;
- Учить прямому счету до трех и обратно от трех.

- Листать слайды – кнопка
- Узнать задание – кнопка

- Скрыть текст задания – щелкнуть по нему левой кнопкой мышки.

Назови предметы расположенные в ряд.

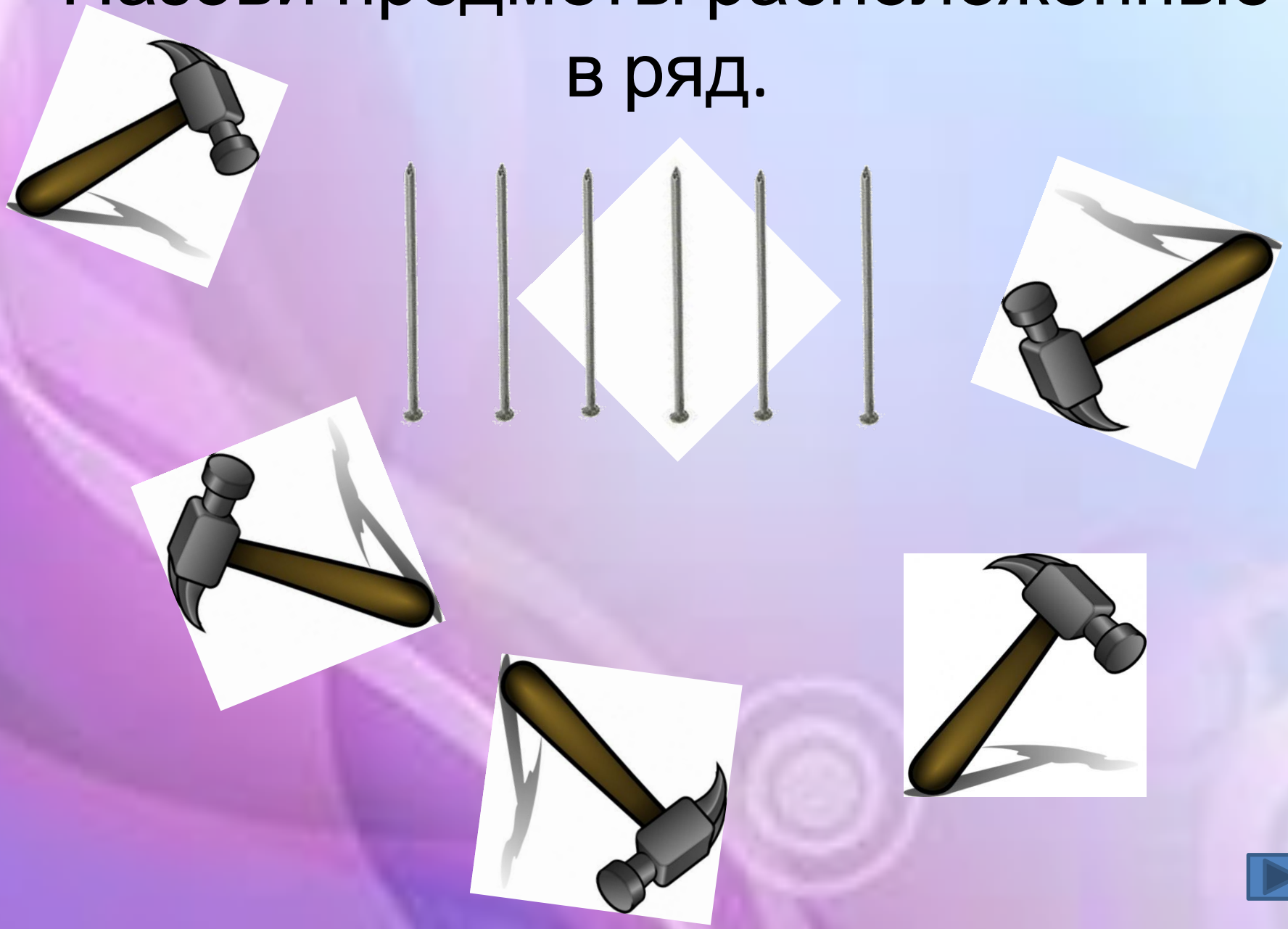

Назови предметы расположенные в ряд.

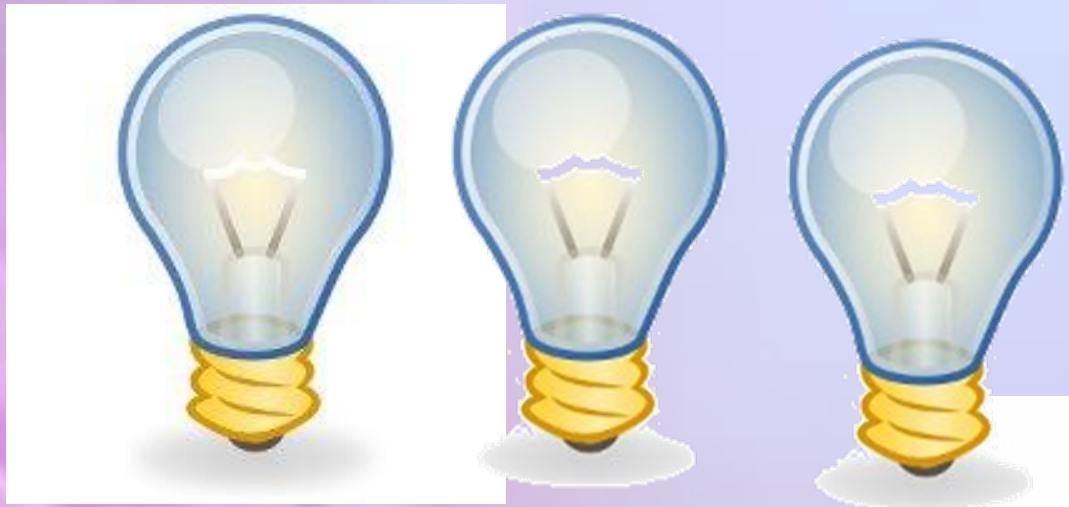

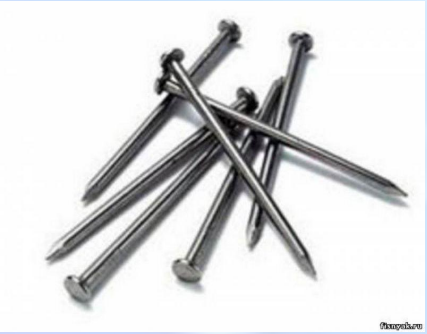

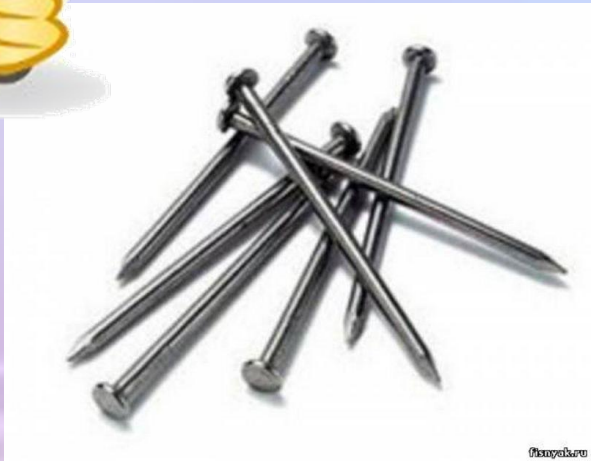

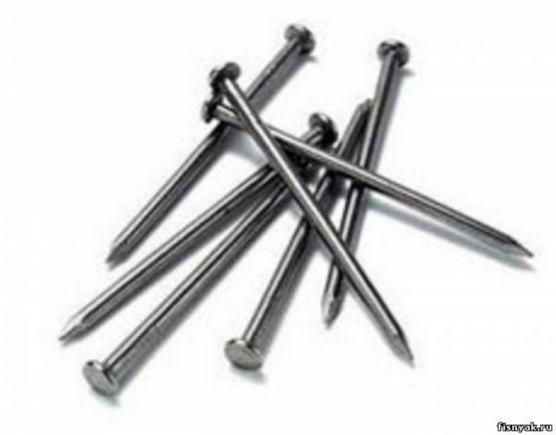

Назови предметы расположенные в ряд.

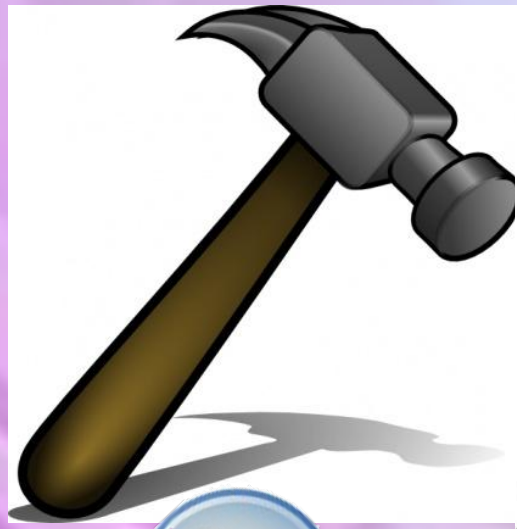

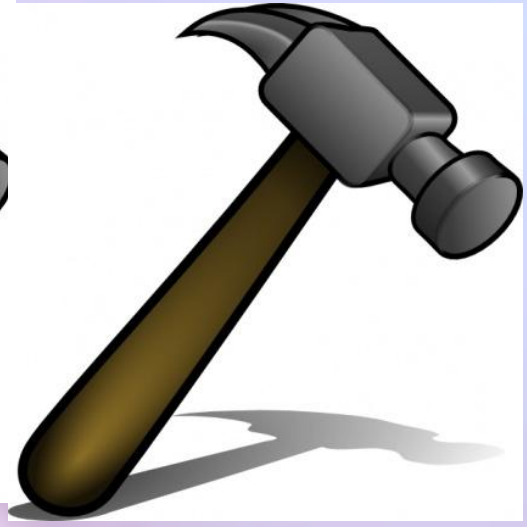

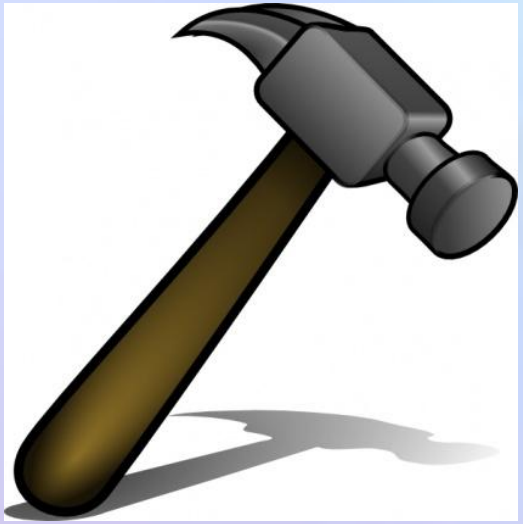

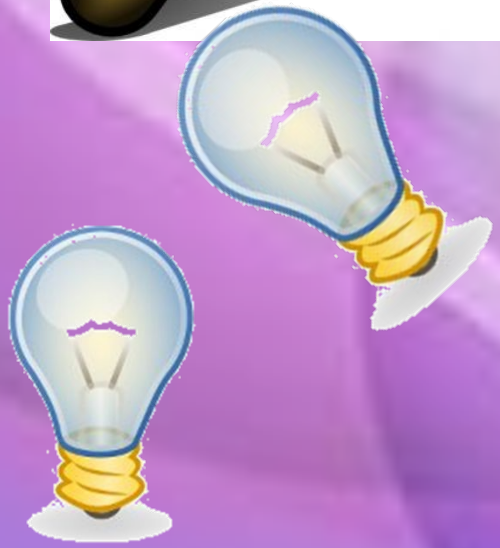

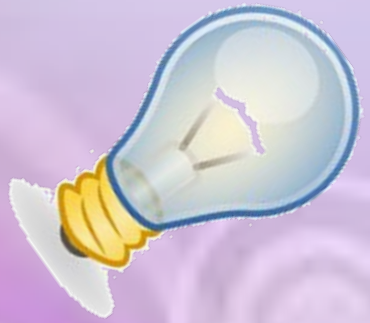

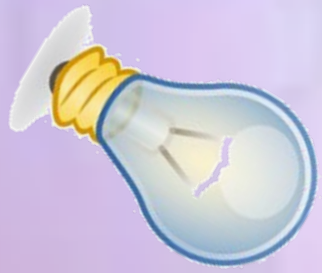

Назови предметы расположенные в ряд.

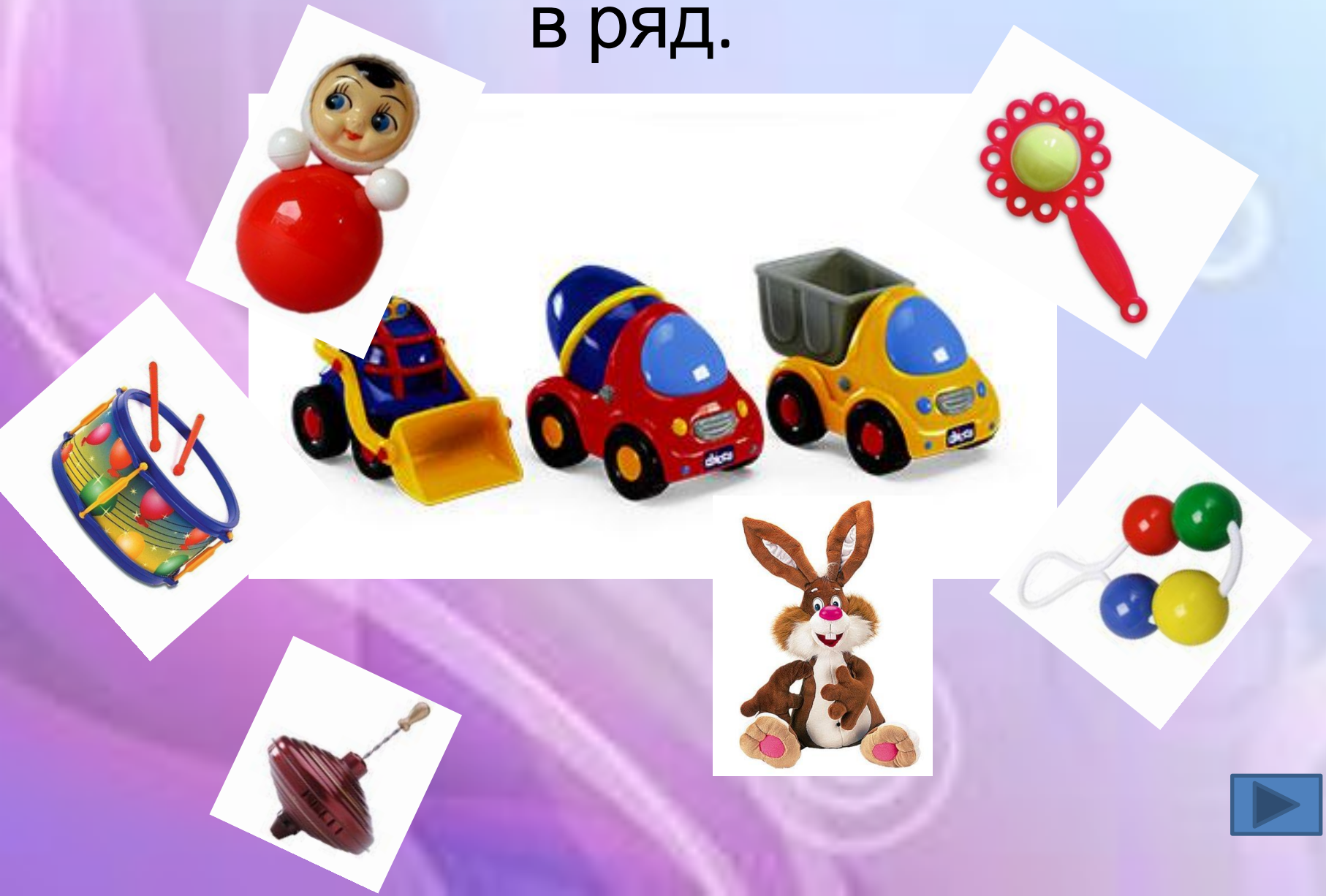

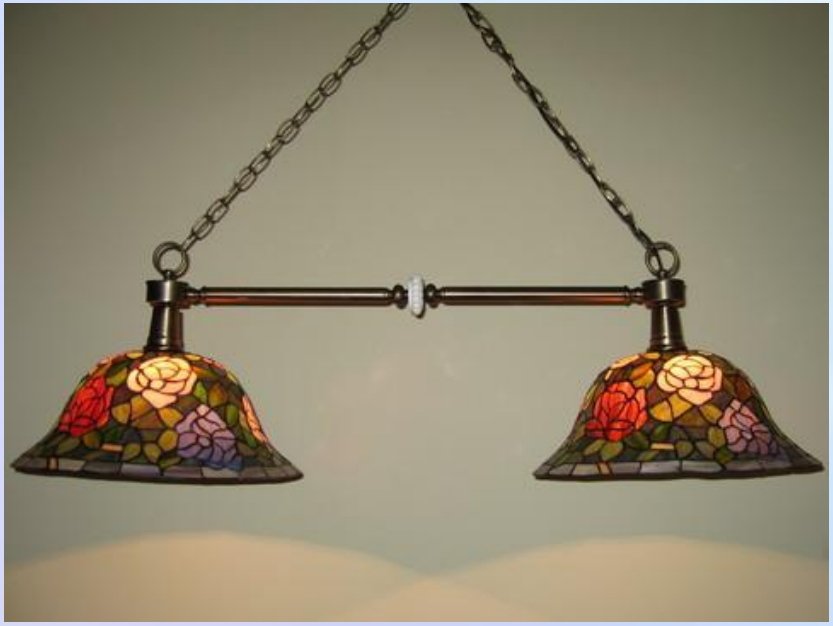

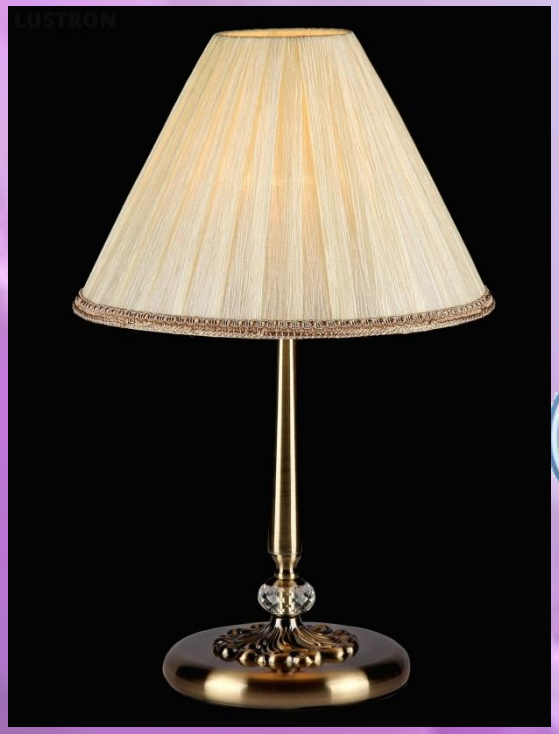

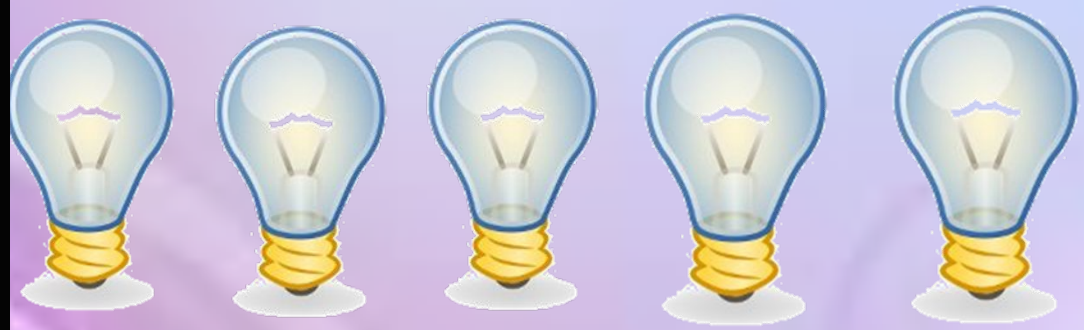

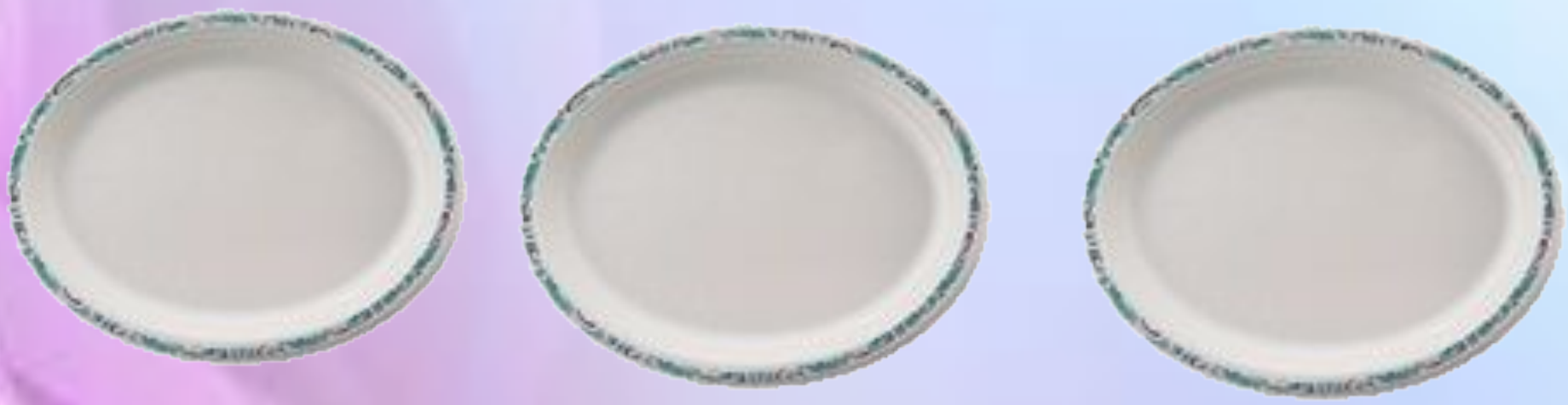

- Нам нужно заменить перегоревшие лампочки в настольн
- Сколько лампочек нужно для настольной лампы? (*одна)*
- -В люстре перегорело две лампочки. Сколько лампочек н *Две лампочки)*
- Сколько лампочек нам нужно заменить? *(одна лампочка д ся три лампочки.)*
- Как ещё можно получить число три? *(две лампочки да одн ри лампочки)*

Щёлкни мышкой по лампочке и она переместится к осветительным приборам. (слева на право)

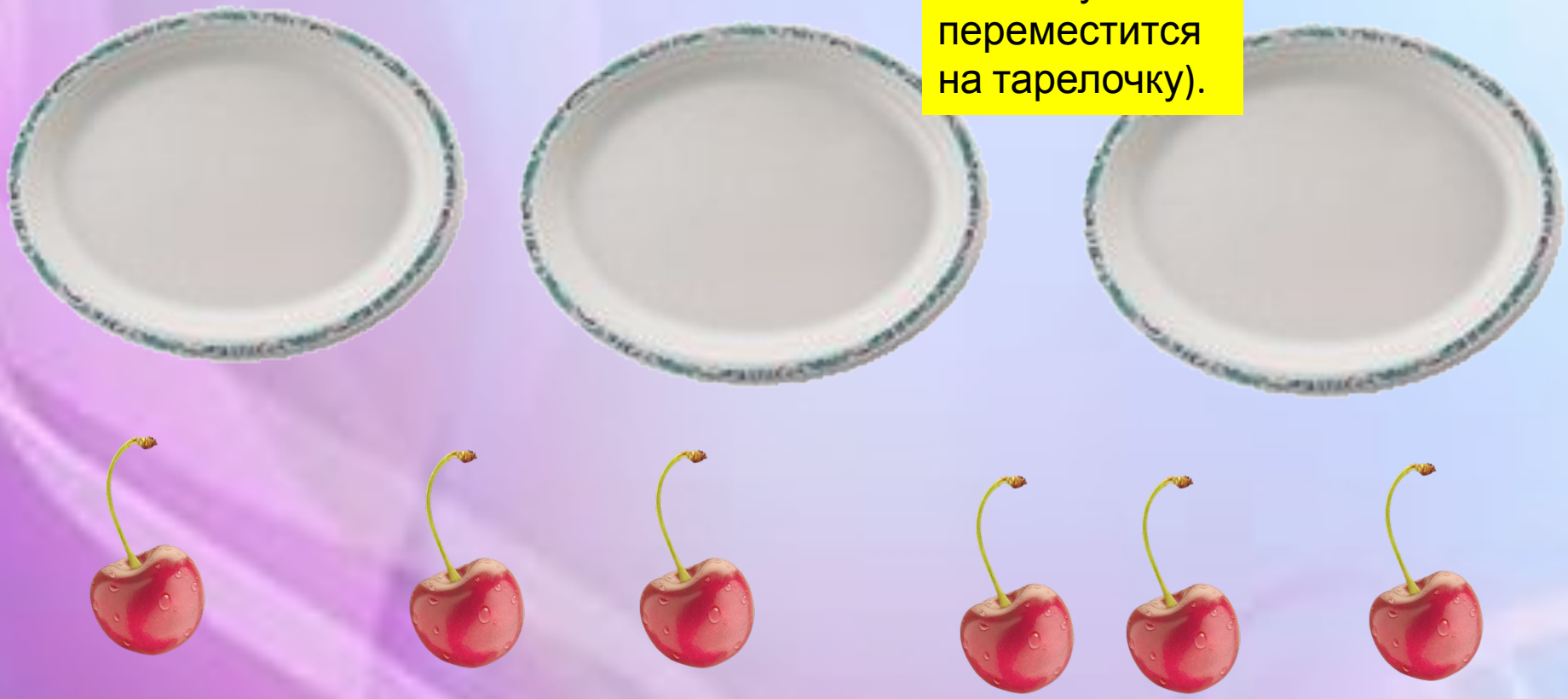

- Сколько тарелок стоит перед тобой? (*Три тарелочки)*
- Как расположены эти тарелочки? (*тарелочки расположены в ряд)*
- Что такое ряд? (*Это линия ровно расположенных предметов)*

Кликни на вишенку и она переместится на тарелочку).

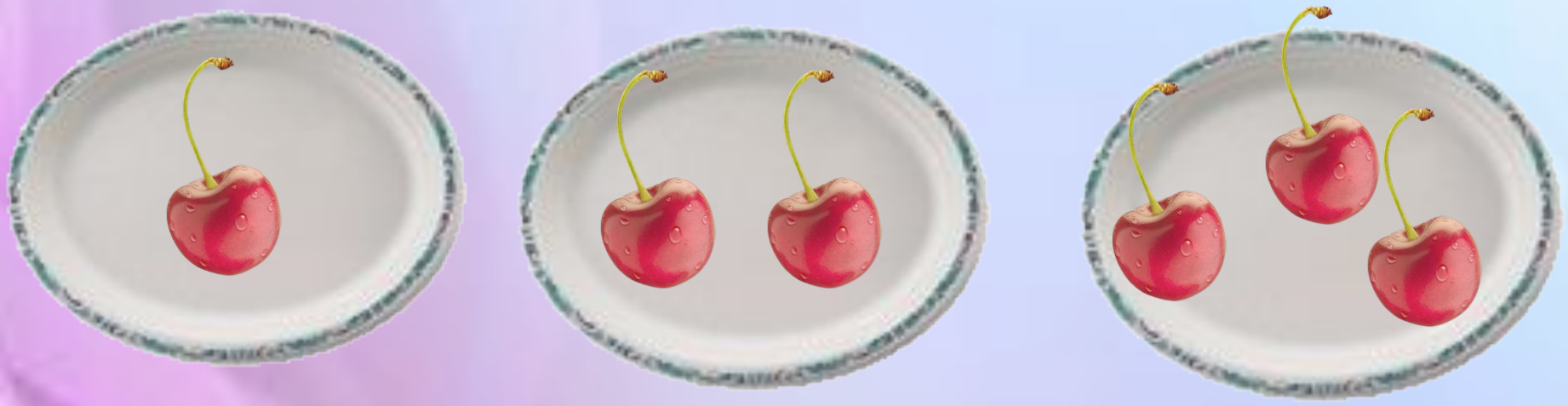

- *-Положи на первую тарелочку одну вишенку. (Я положил на тарелочку одну вишенку.)*
- *Положи на вторую тарелочку две вишенки. (Я положил на вторую тарелочку две вишенки.)*
- *Положи на третью тарелочку три вишенки. (Я положил на третью тарелочку три вишенки.)*

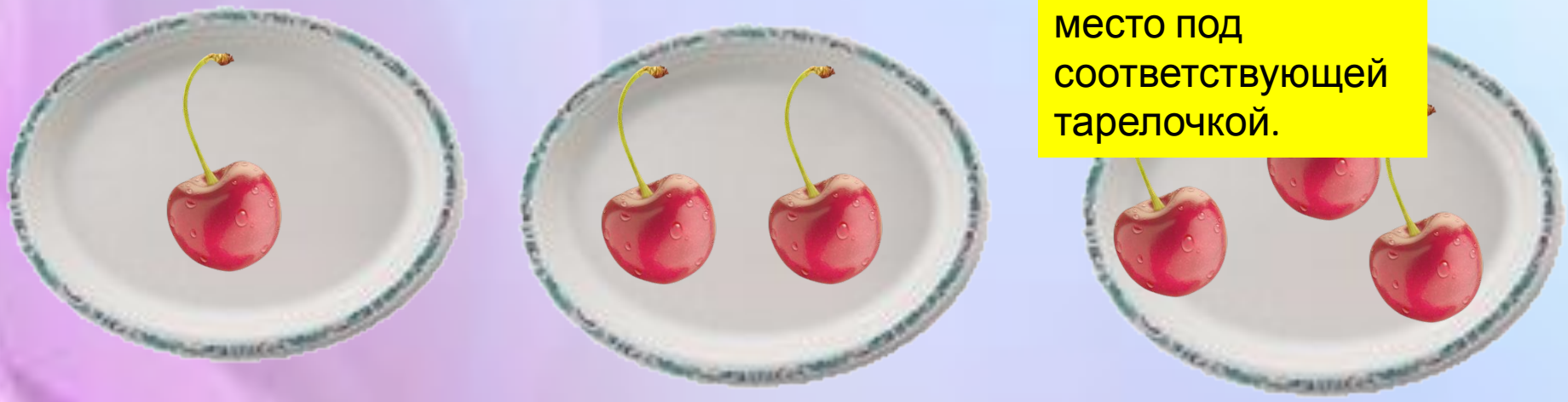

- *Пересчитай количество предметов на каждой тарелочке, начиная от меньшего числа.*
- *Пересчитай количество предметов на каждой тарелочки, начиная от большего числа.*

Кликни на цифру и она займет свое место под соответствующей тарелочкой.

- *- Около каждой тарелочки положи соответствующую цифру.*
- *- Назови цифры слева направо: один, два три.*

2 1 3

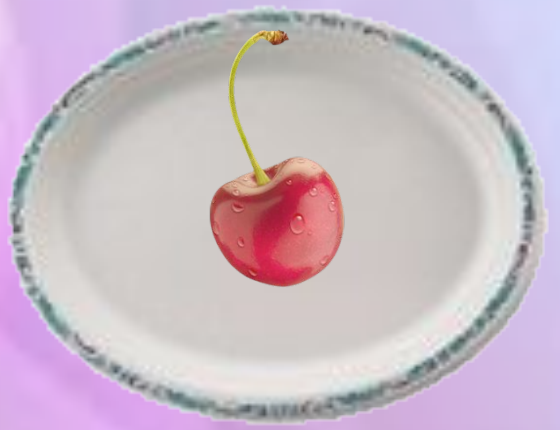

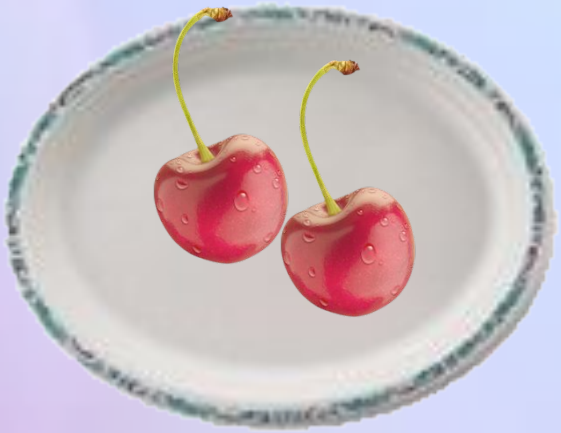

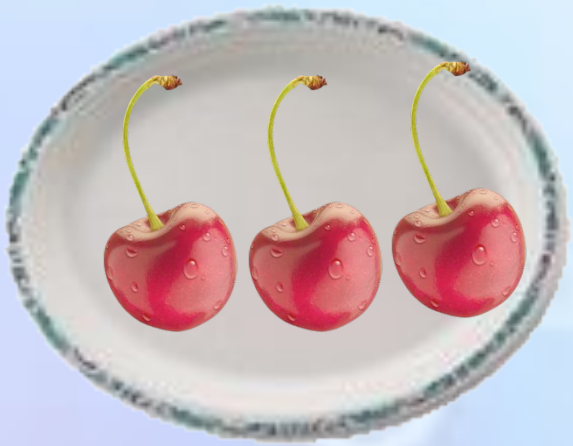

1 2 3

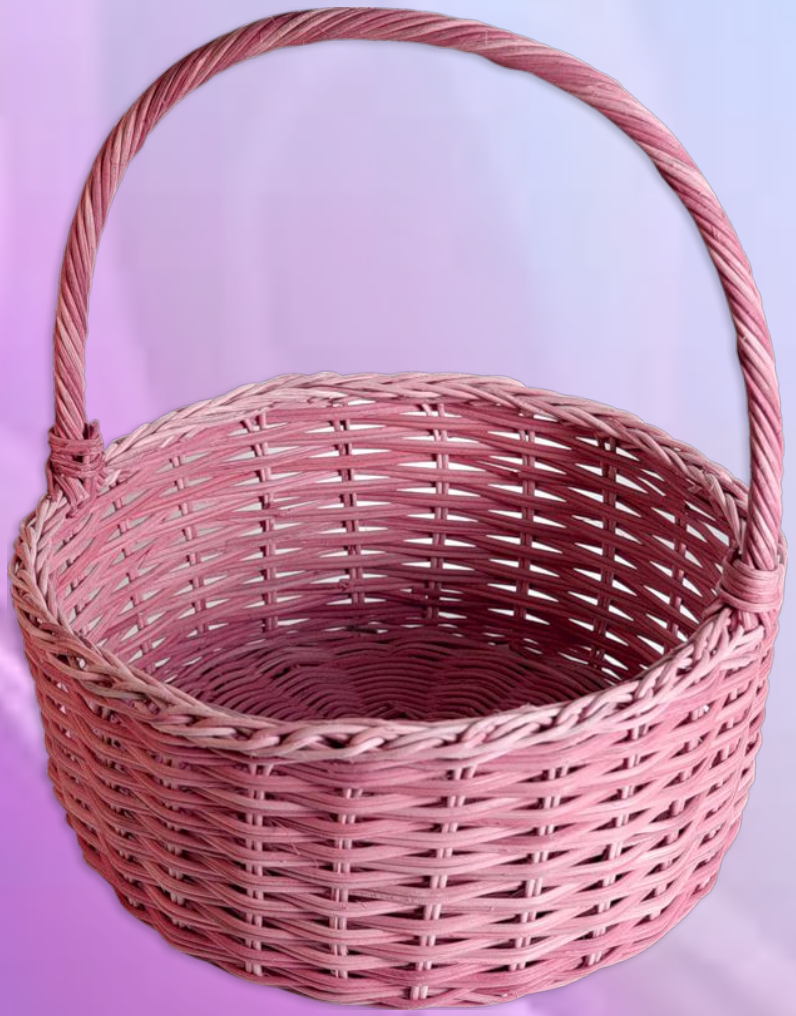

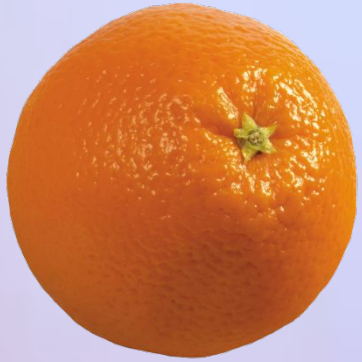

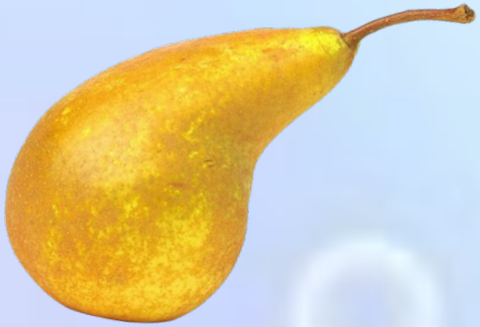

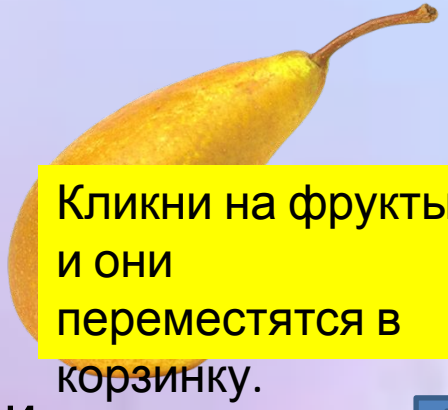

- *Как расположены карточки? (Карточки расположены в ряд)*
- *Что написано на карточках? (Цифры)*
- *Что обозначают цифры в нашем случае? (Число предметов.)*
- *- Это ряд карточек с числами. Как сказать по – другому? (Это ряд чисел.)*
- *ВЫВОД: ЧИСЛОВОЙ РЯД – ЭТО РЯД ЧИСЕЛ, РАСПОЛОЖЕННЫХ ПО ПОРЯДКУ.*

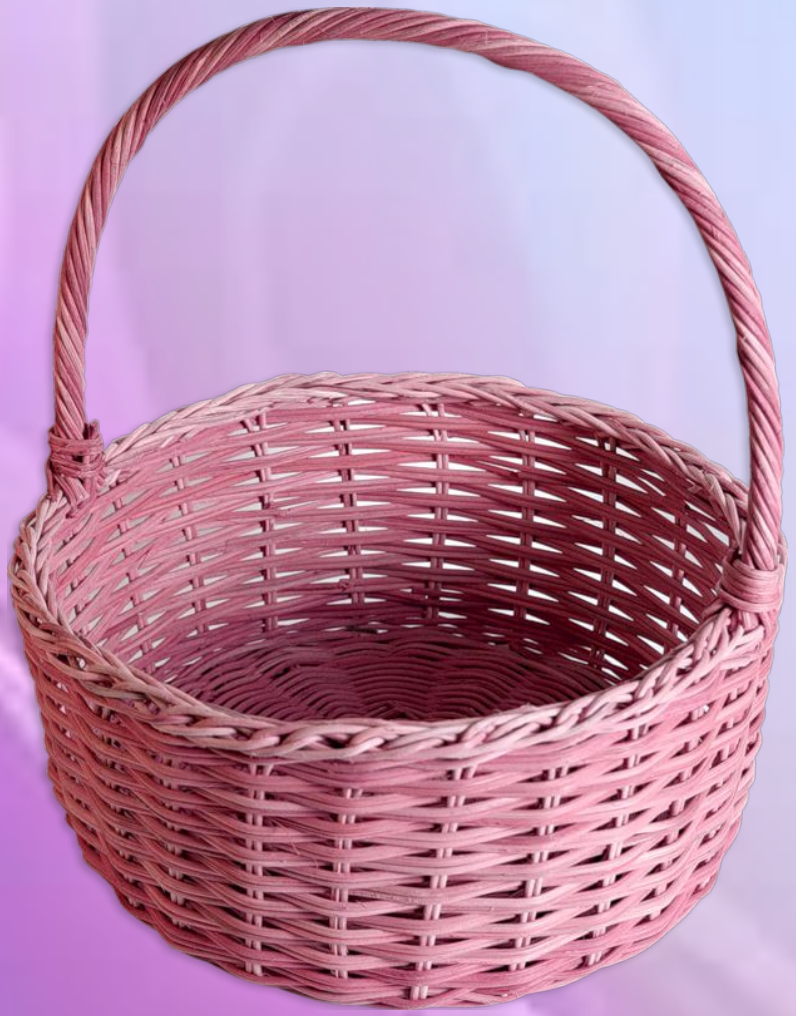

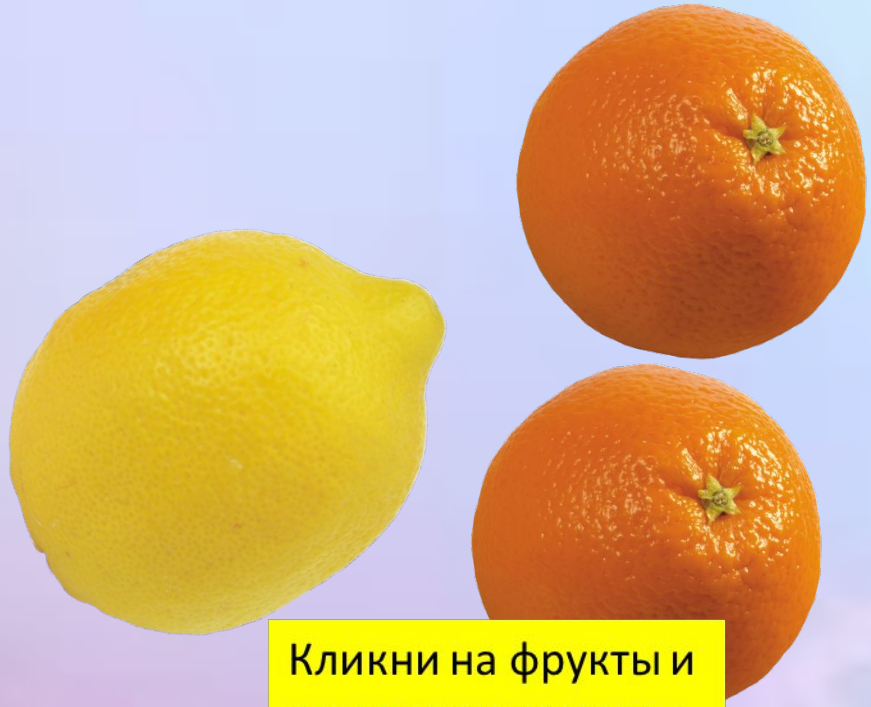

Кликни на фрукты и они переместятся в корзинку.

- Положи в корзинку один апельсин и две груши.
- Сколько фруктов всего стало в корзинке? (три)
- Как получилось три фрукта? (мы взяли один апельсин и две груши)

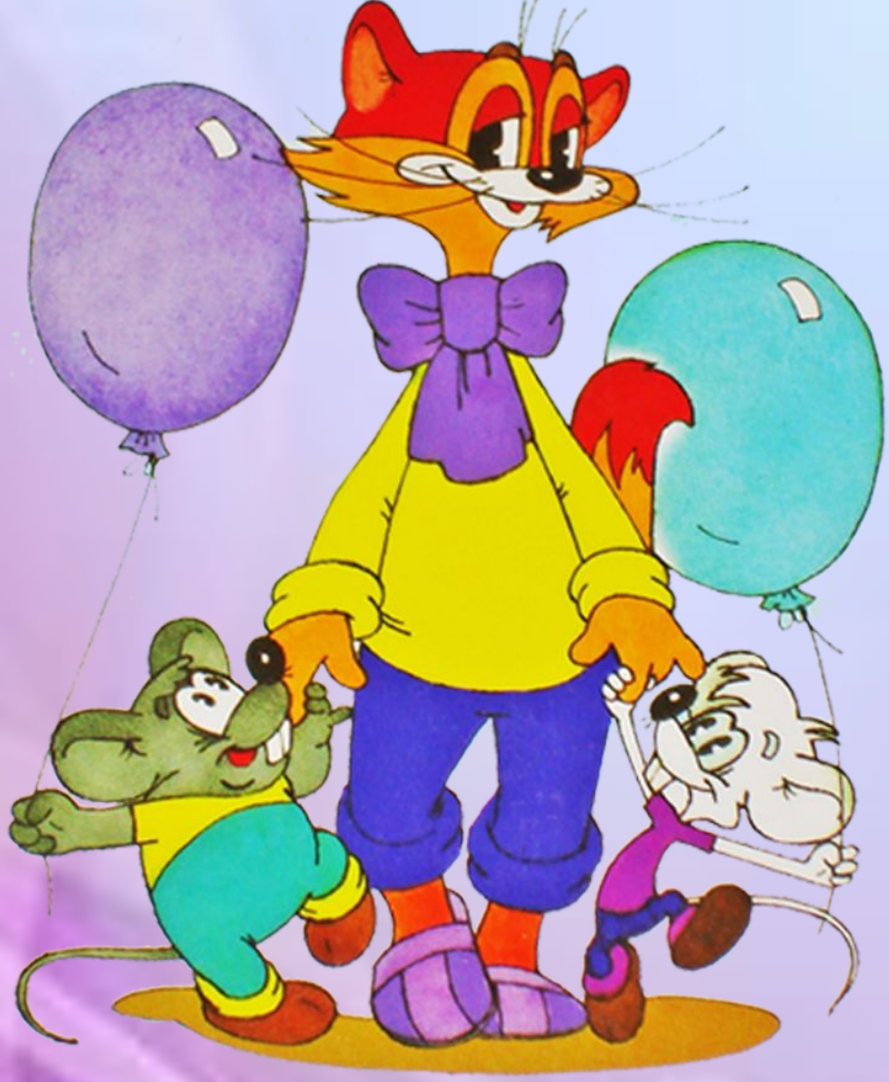

Кликни на фрукты и они переместятся в корзинку.

- Положи в корзинку два апельсина и од
лимон.

- Сколько фруктов всего стало в корзинке? (три)

- Как получилось три фрукта? (мы взяли два

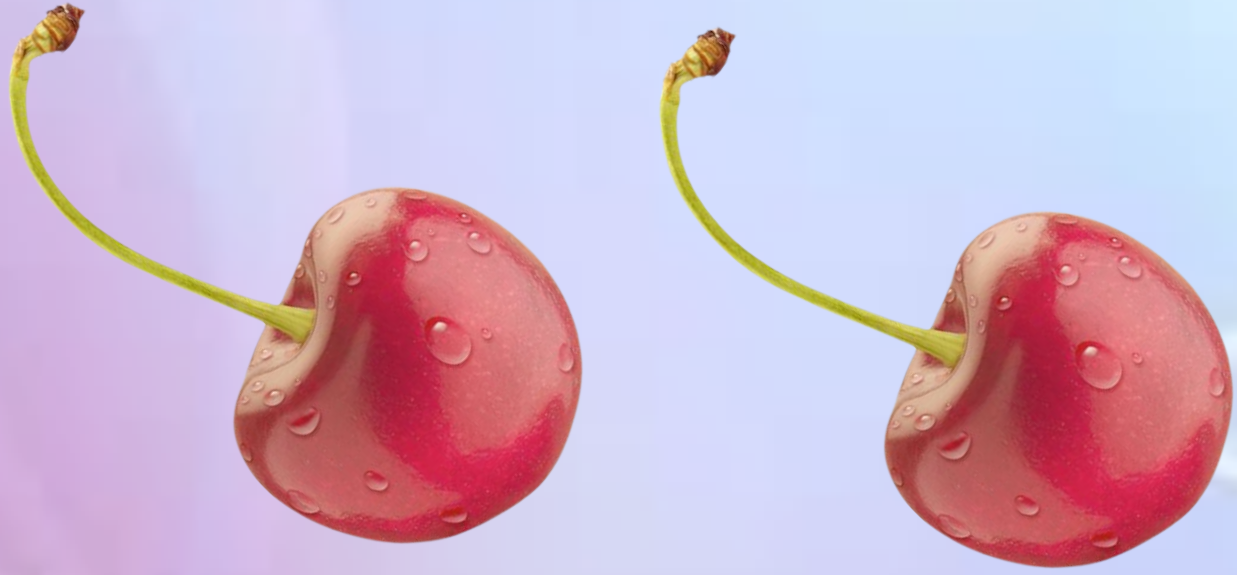

- Сколько на картинке котов?
- Сколько мышей ?
- Сколько всего на картинке героев мультфильма?

Сколько здесь вишен? Покажи цифру 2.

Кликни на правильную цифру и она увеличится в размерах. (слайды 17 -23)

1

2

3

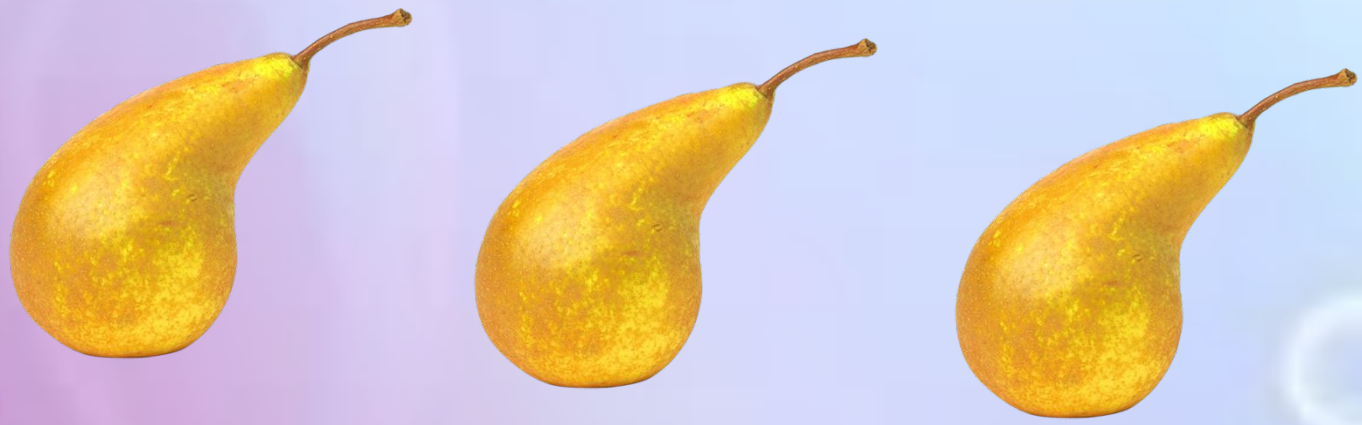

1 2 3

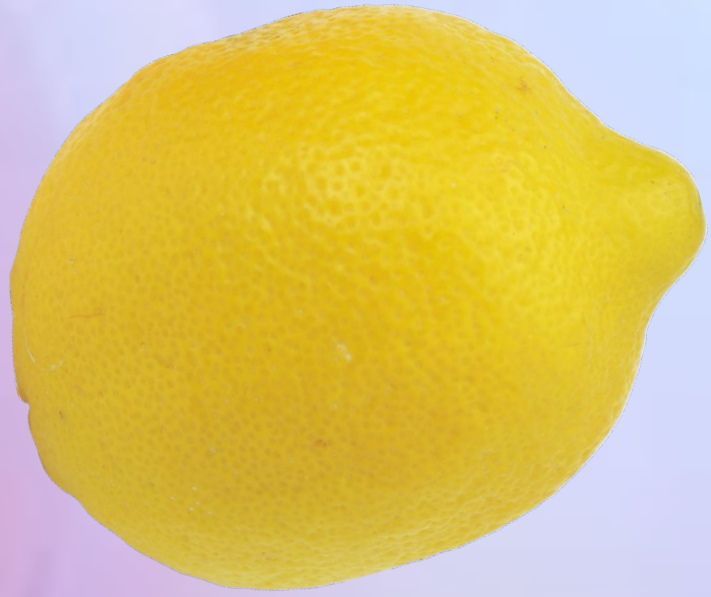

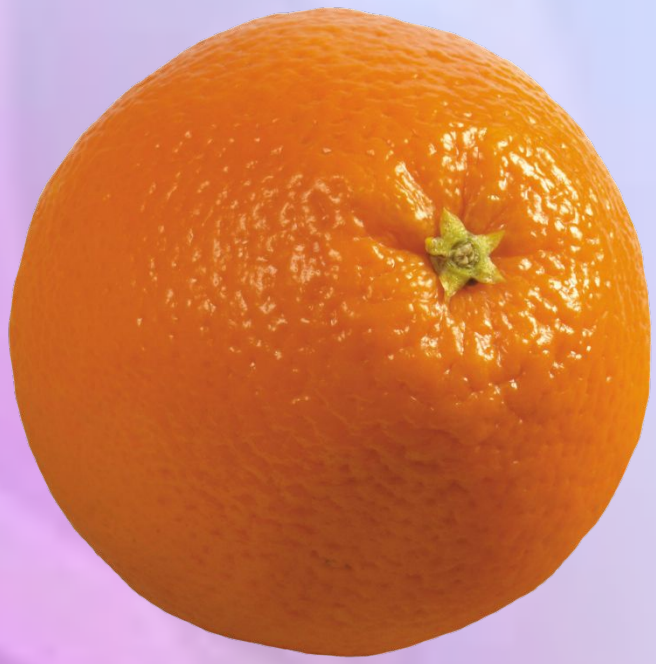

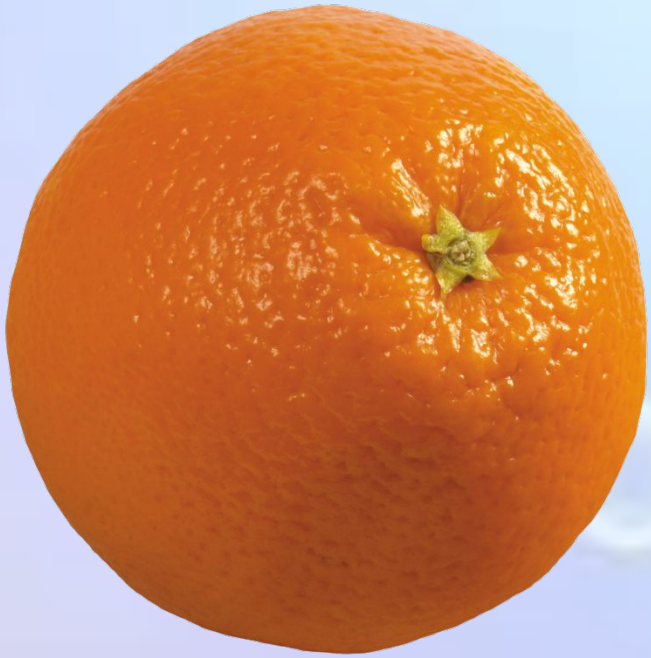

1 | 2 | 3

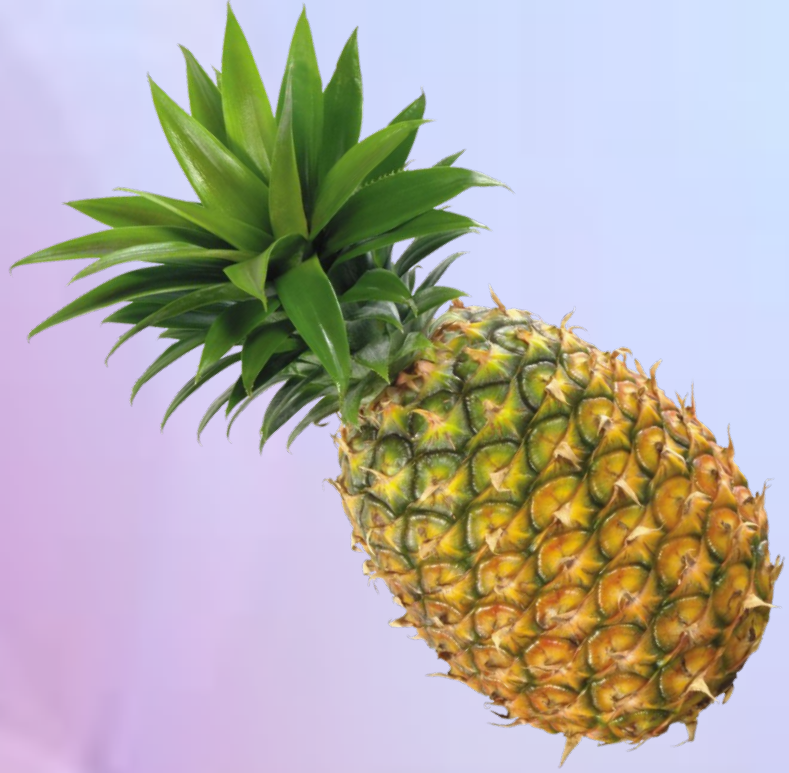

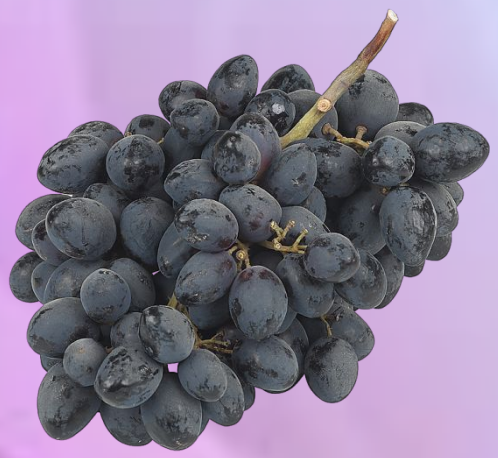

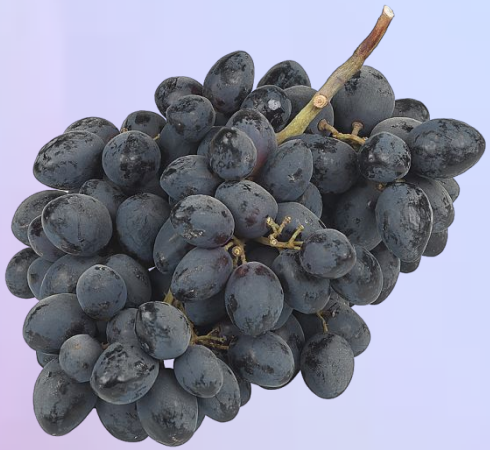

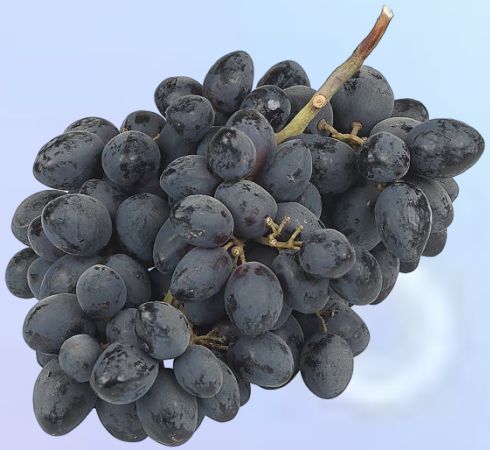

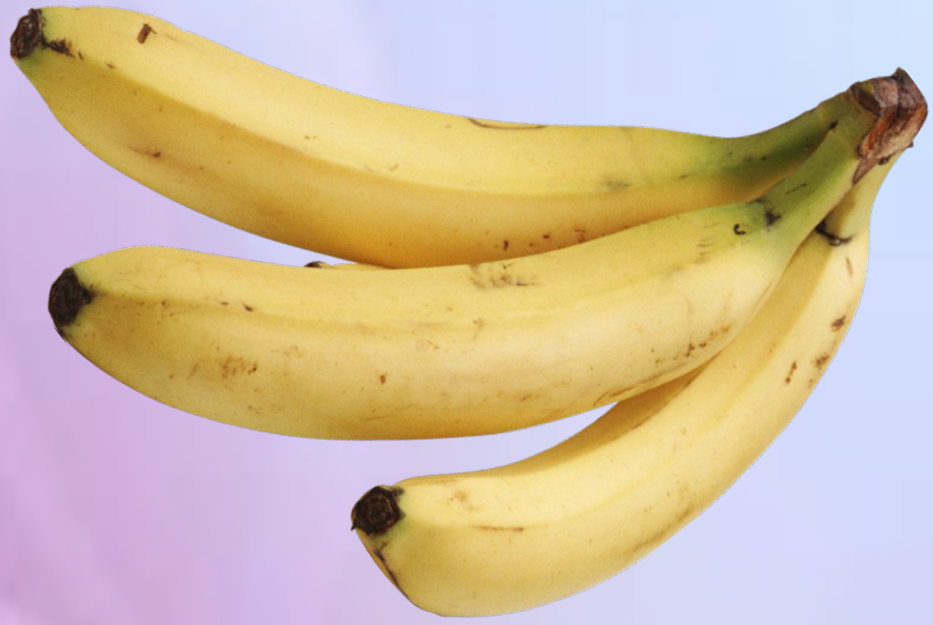

Задача с открытым результатом.

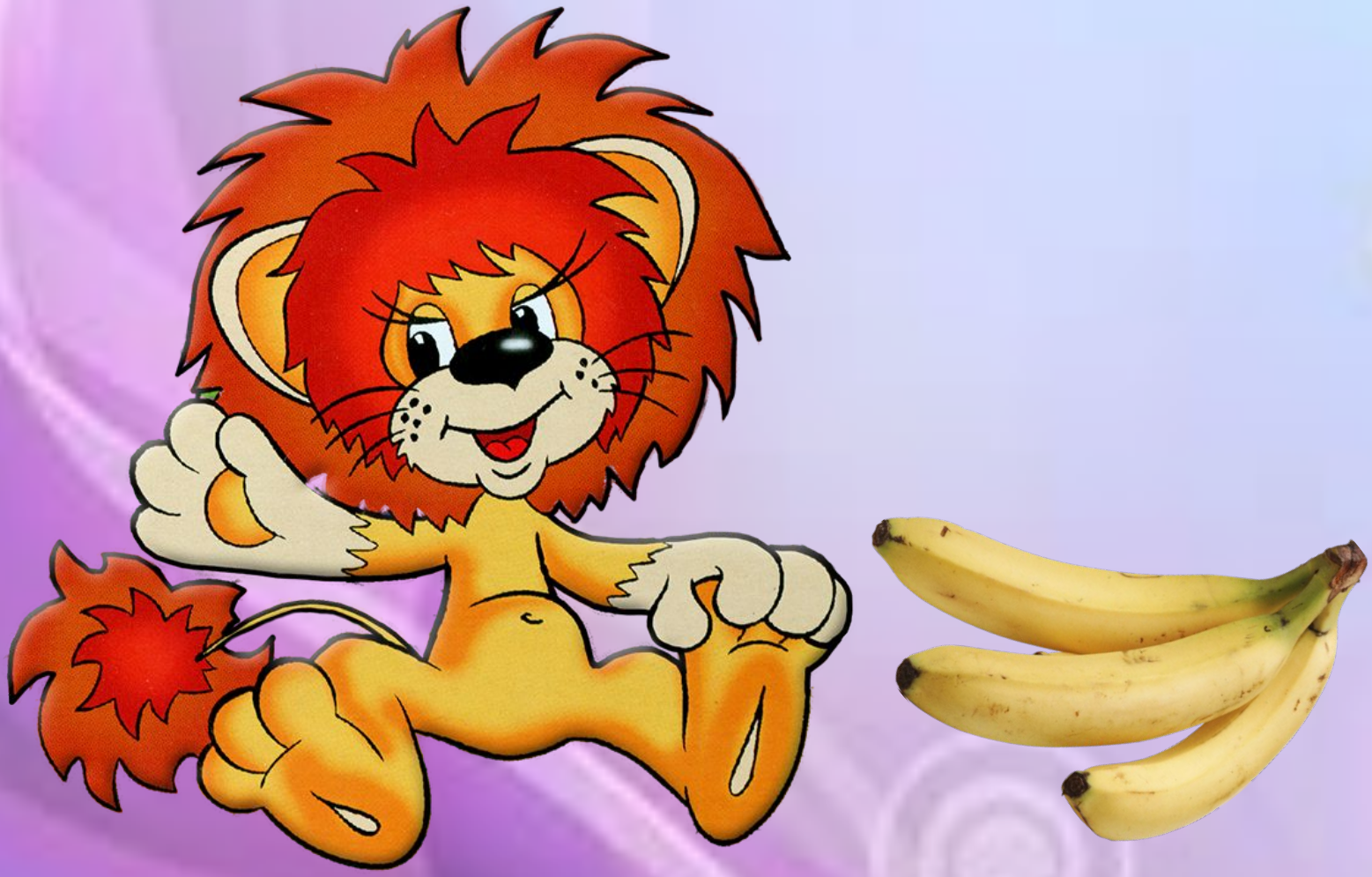

У львенка было 3 банана.

Задача с открытым результатом.

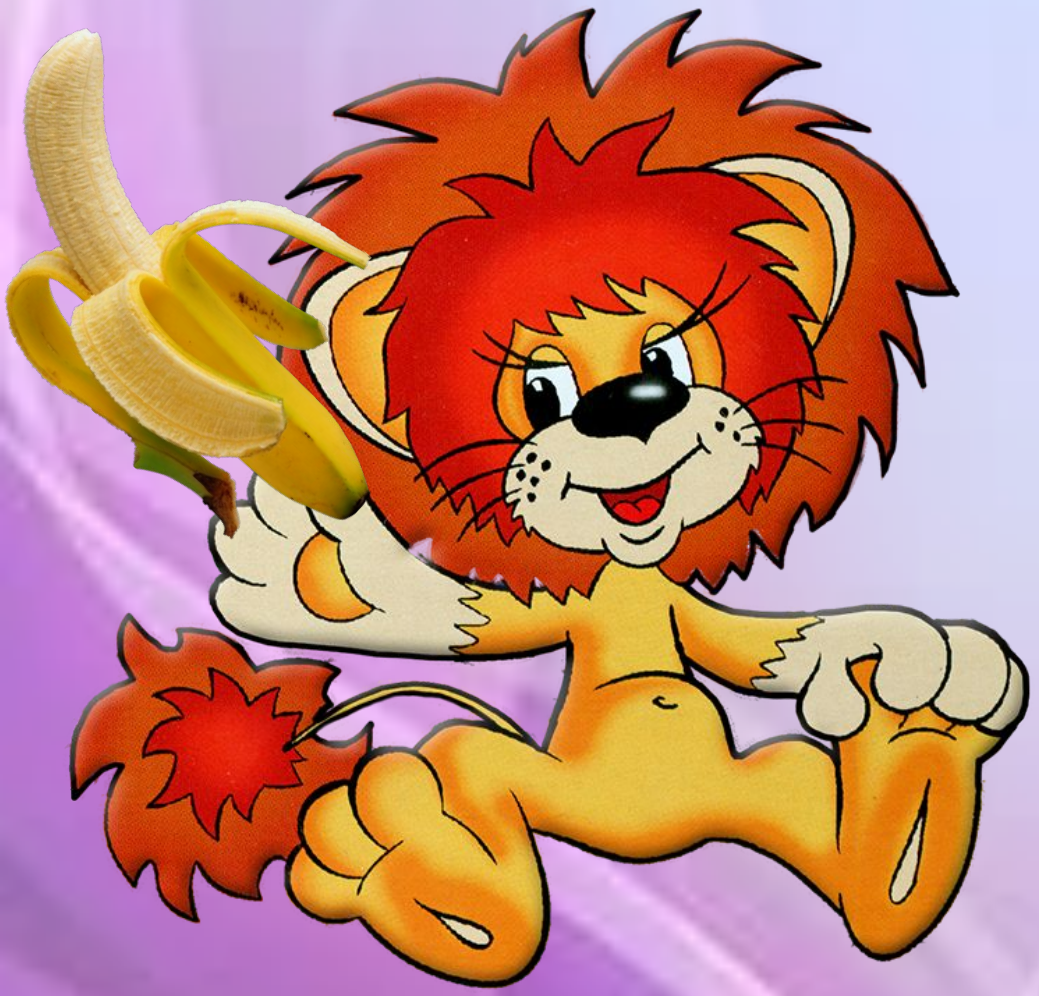

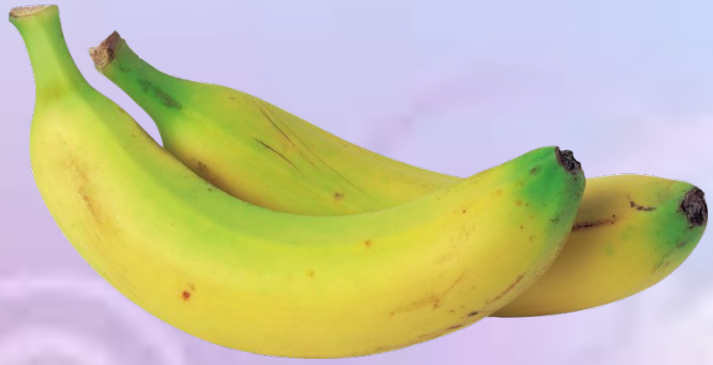

Один банан он съел. Сколько бананов осталось у львенка?

Задача с открытым результатом.

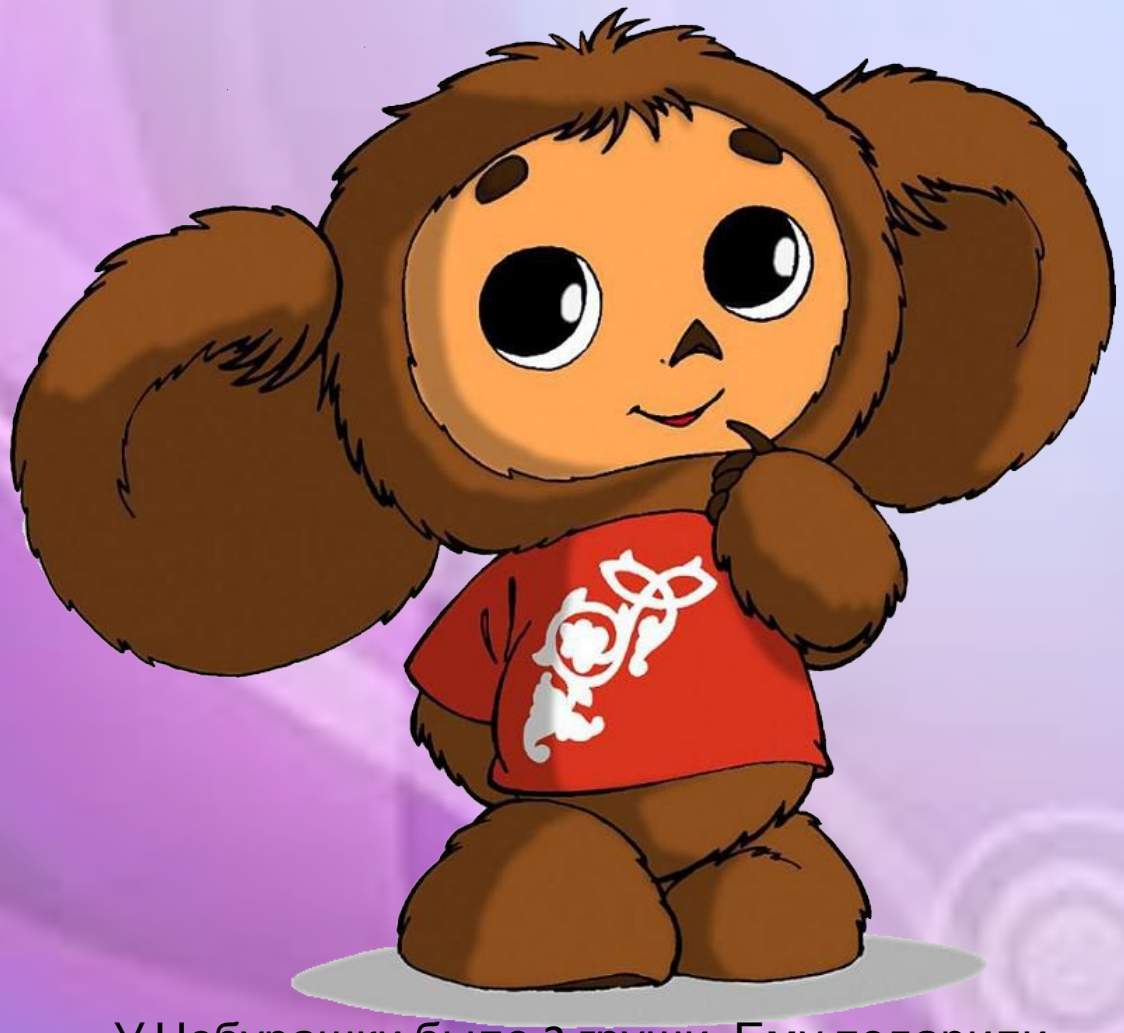

Щелкни на чебурашку и появится апельсин.

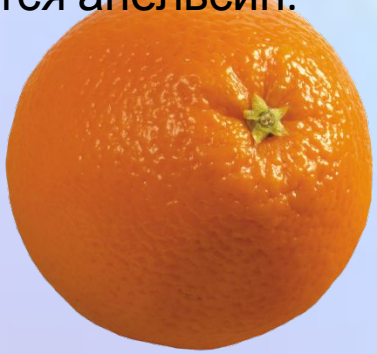

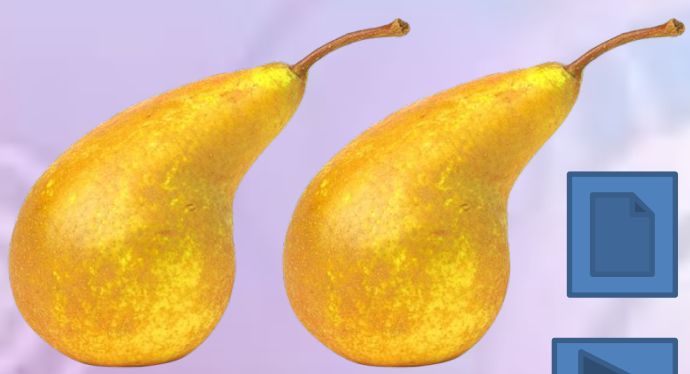

У Чебурашки было 2 груши. Ему подарили еще 1 апельсин. Сколько фруктов стало у Чебурашки?

Задача с открытым результатом.

У Незнайки 3 ананаса. Один он подарил друзьям. Сколько ананасов у него осталось?

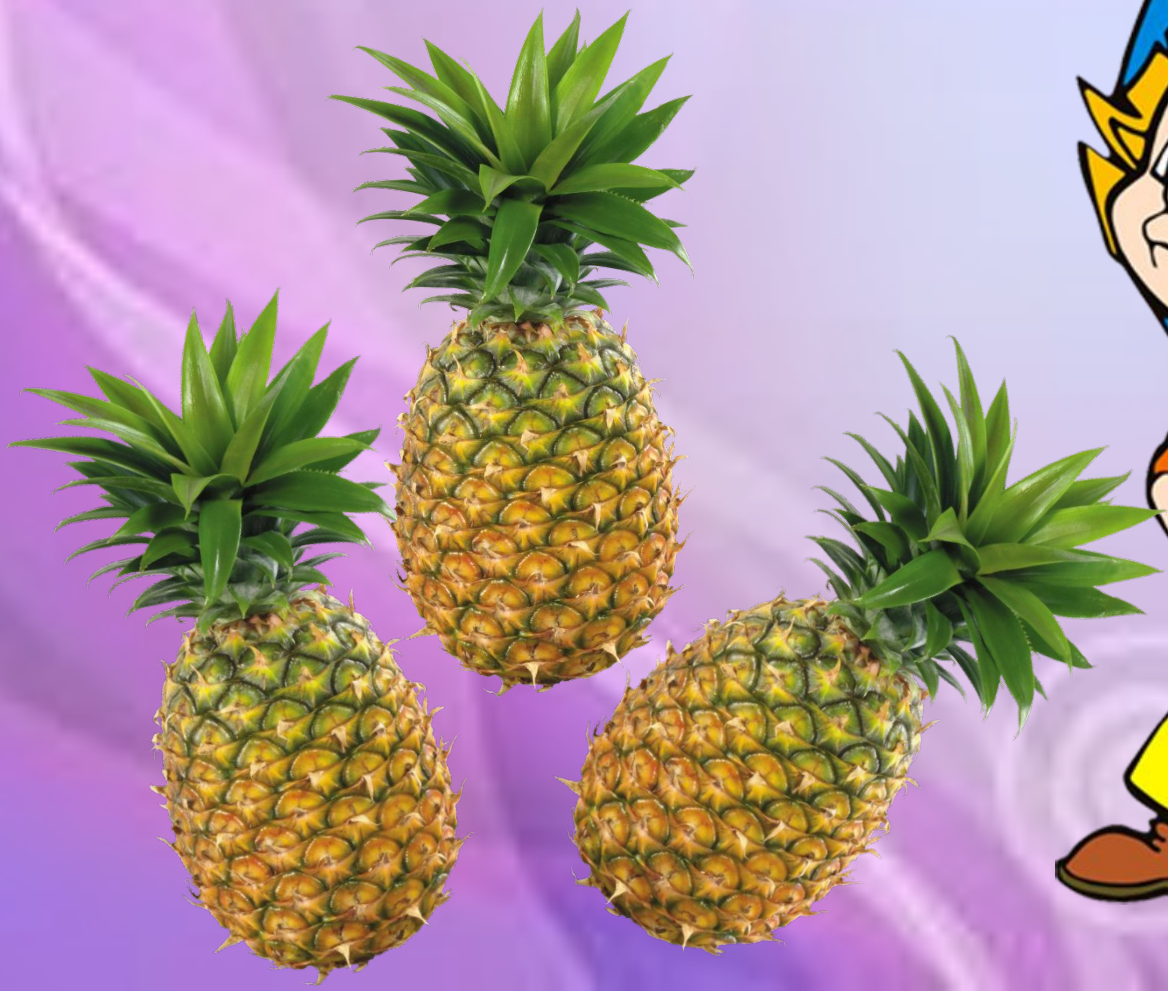

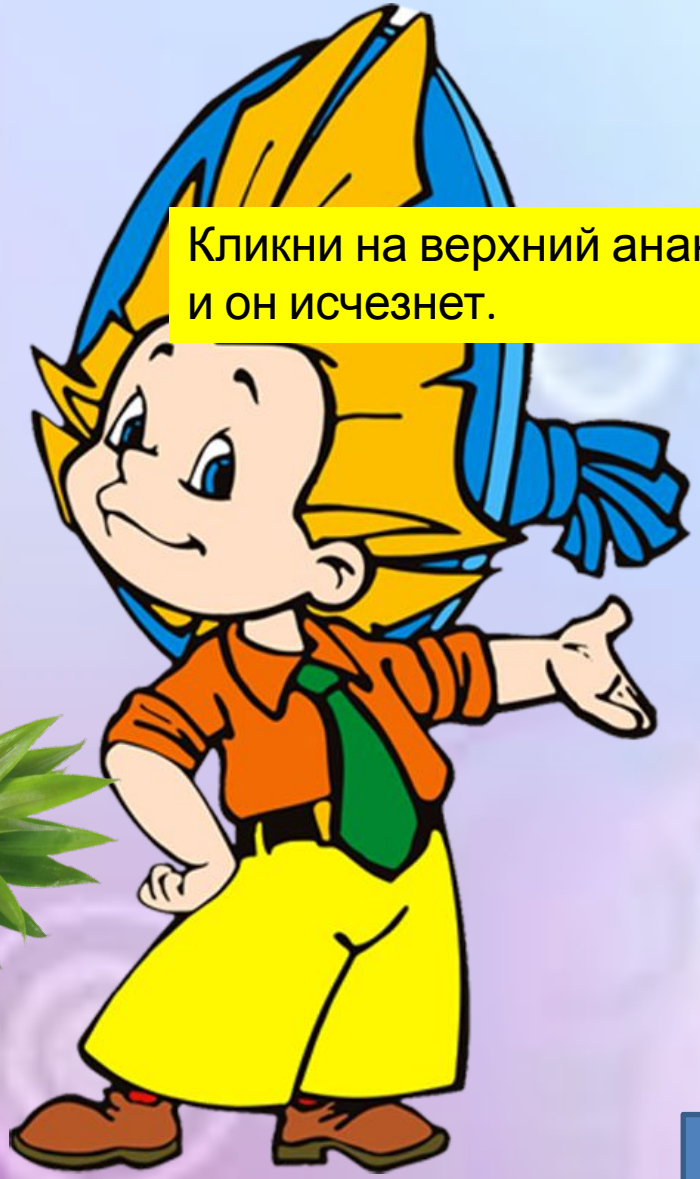

Кликни на верхний ананас и он исчезнет.

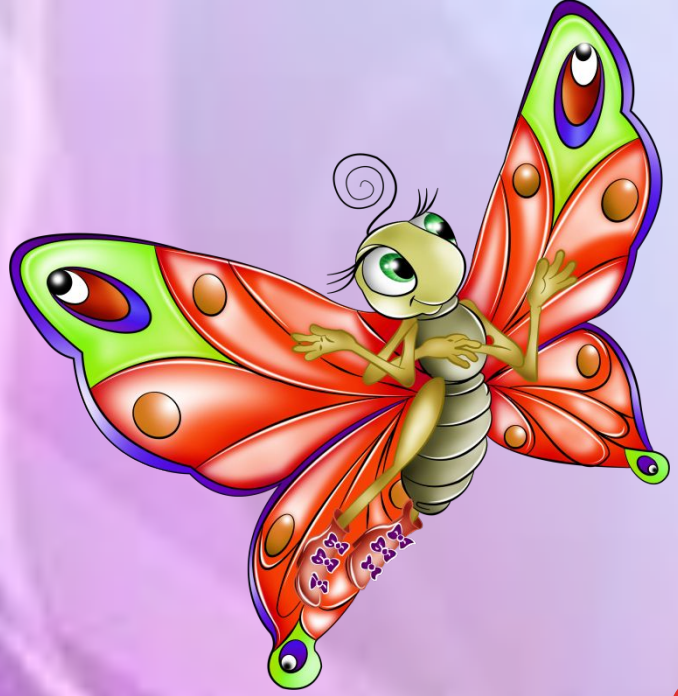

ОЧЕНЬ ХОРОШО!!!

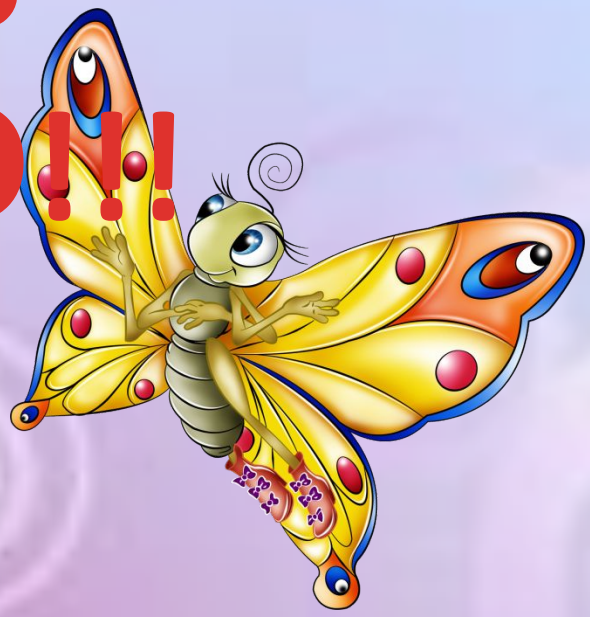