ЗАНИМАТЕЛЬНЫЕ ЗАДАЧИ НА УРОКАХ МАТЕМАТИКИ

Выполнила
учитель начальных классов
МКОУ СОШ №6 г.Острогожска
Калашникова Н.И.

ЧУДЕСНЫЙ квадрат

- В клетках квадрата вписаны числа от 1 до 16 вразбивку. Детям предлагается задумать любое число.Учитель молча показывает на числа указкой,уч-ся к своему числу при каждом показе прибавлять по 1.
- Получив после прибавления по 1 несколько раз число 20, они говорят « Стоп!». В этот момент указка остановится на задуманном числе.

3	5	8	10
7	1	12	15
11	14	4	6
2	9	16	13

ЗАБЕЙ ГОЛ В ЧИСЛОВЫЕ ВОРОТА

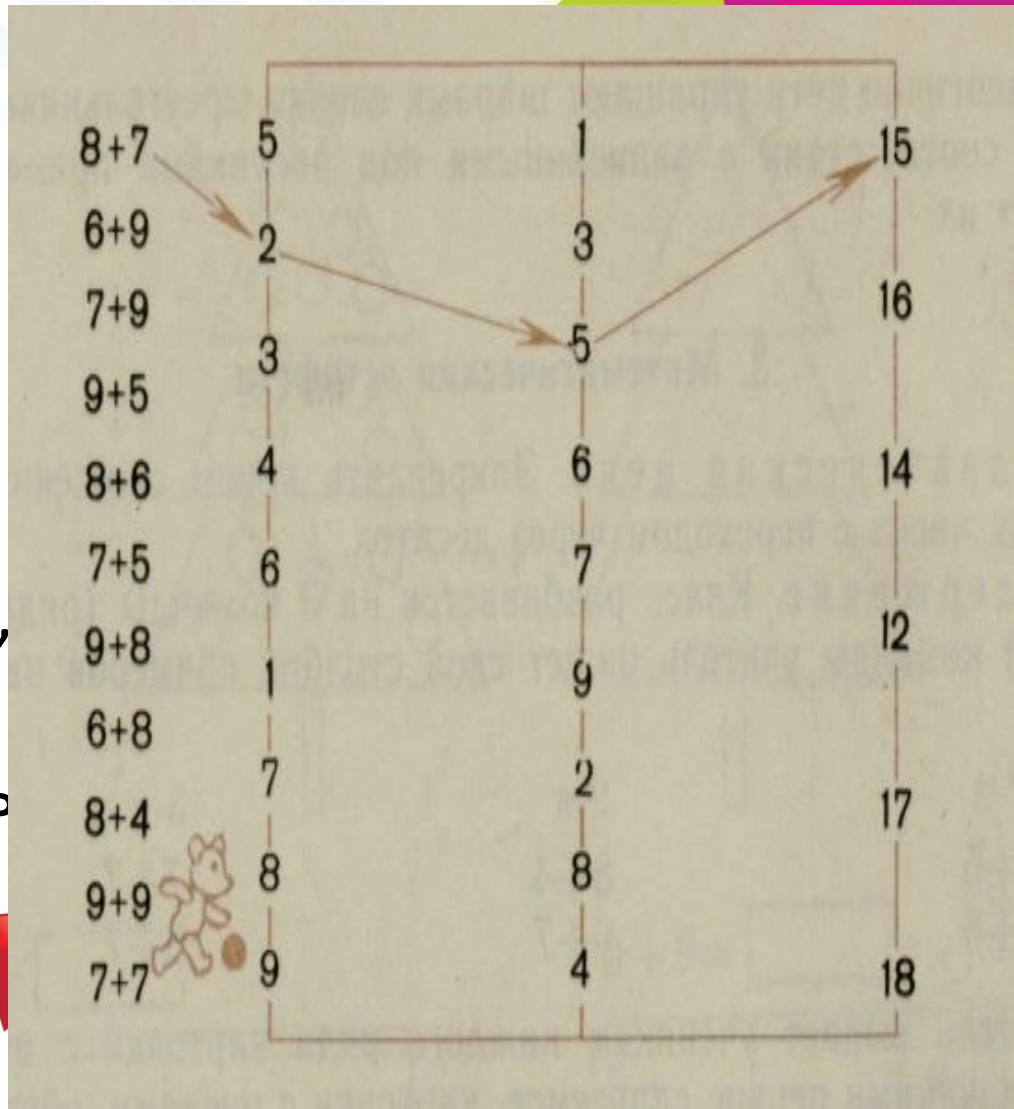

- Направление удара мяча зашифровано примером. Способ решения на числовых воротах.
- Нужно правильно загнать мяч в ворота, показать путь движения, соединить линией п

Путешествие по городам

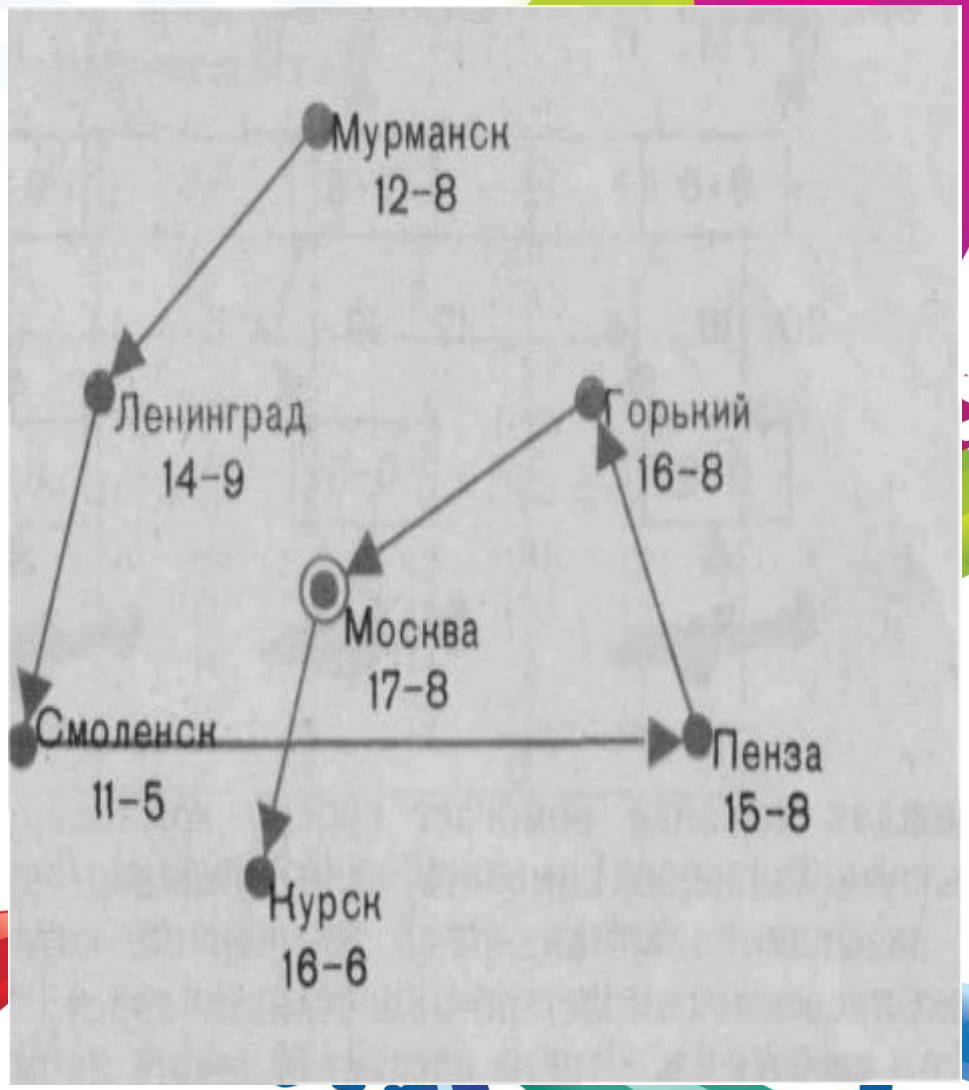

- Ученики должны определить путь движения самолета от меньшего номера города к большему и показать путь движения от города к городу стрелкой.

Кому подается мяч

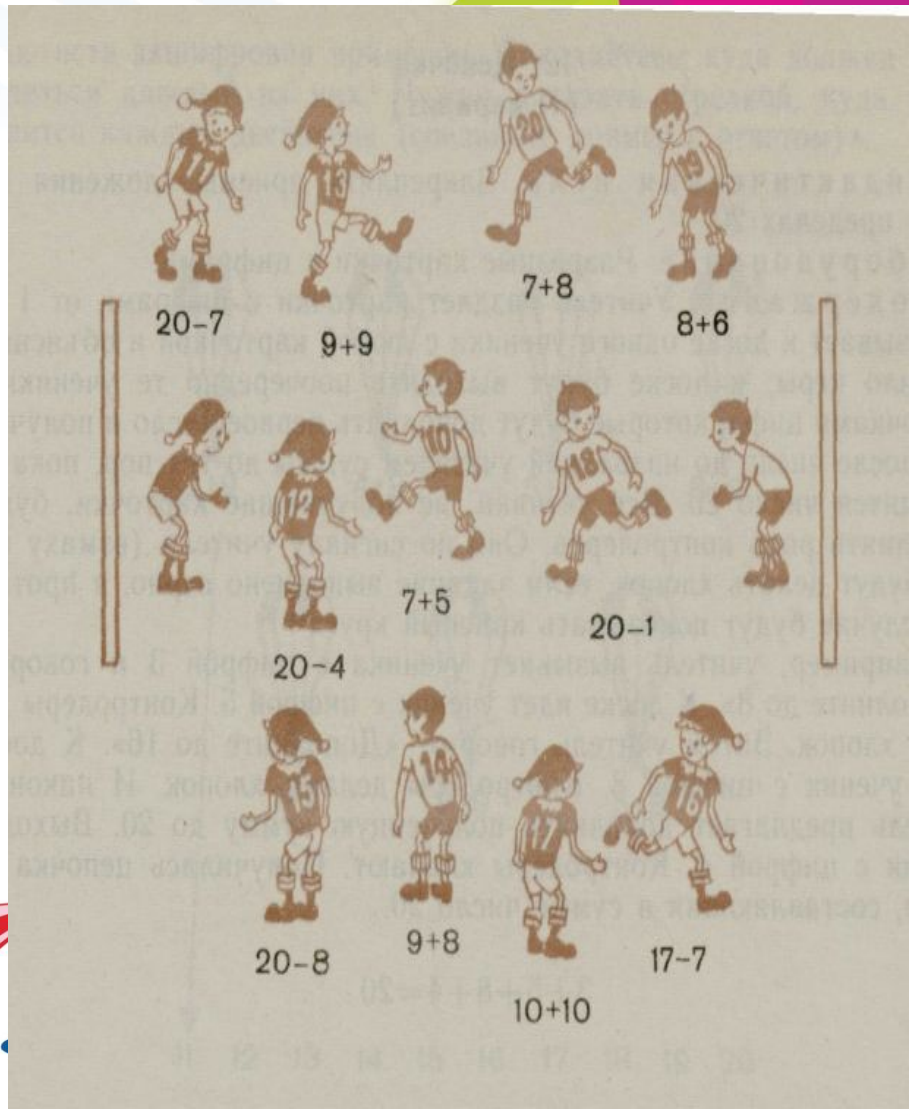

- 1 вариант.
- Направление удара мяча записано примером. Решив пример правильно, ученики узнают, кому из следующих игроков подается мяч. В ответе примера зашифрован номер футболиста, которому нужно подать мяч.Последний из них забивает мяч в ворота.

КАК РАССТАВИЛИ ИГРУШКИ?

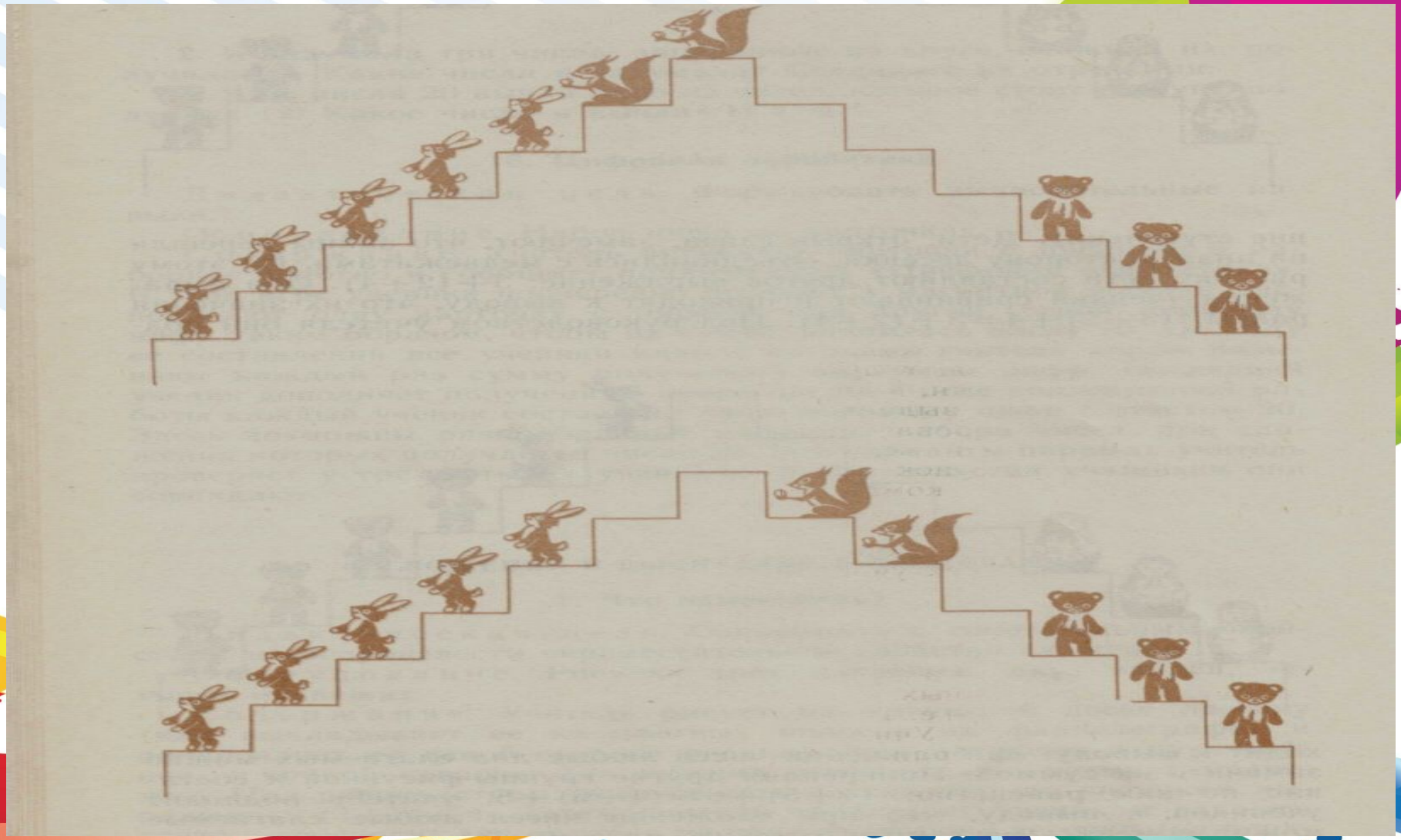

ЧТО ИЗМЕНИЛОСЬ?

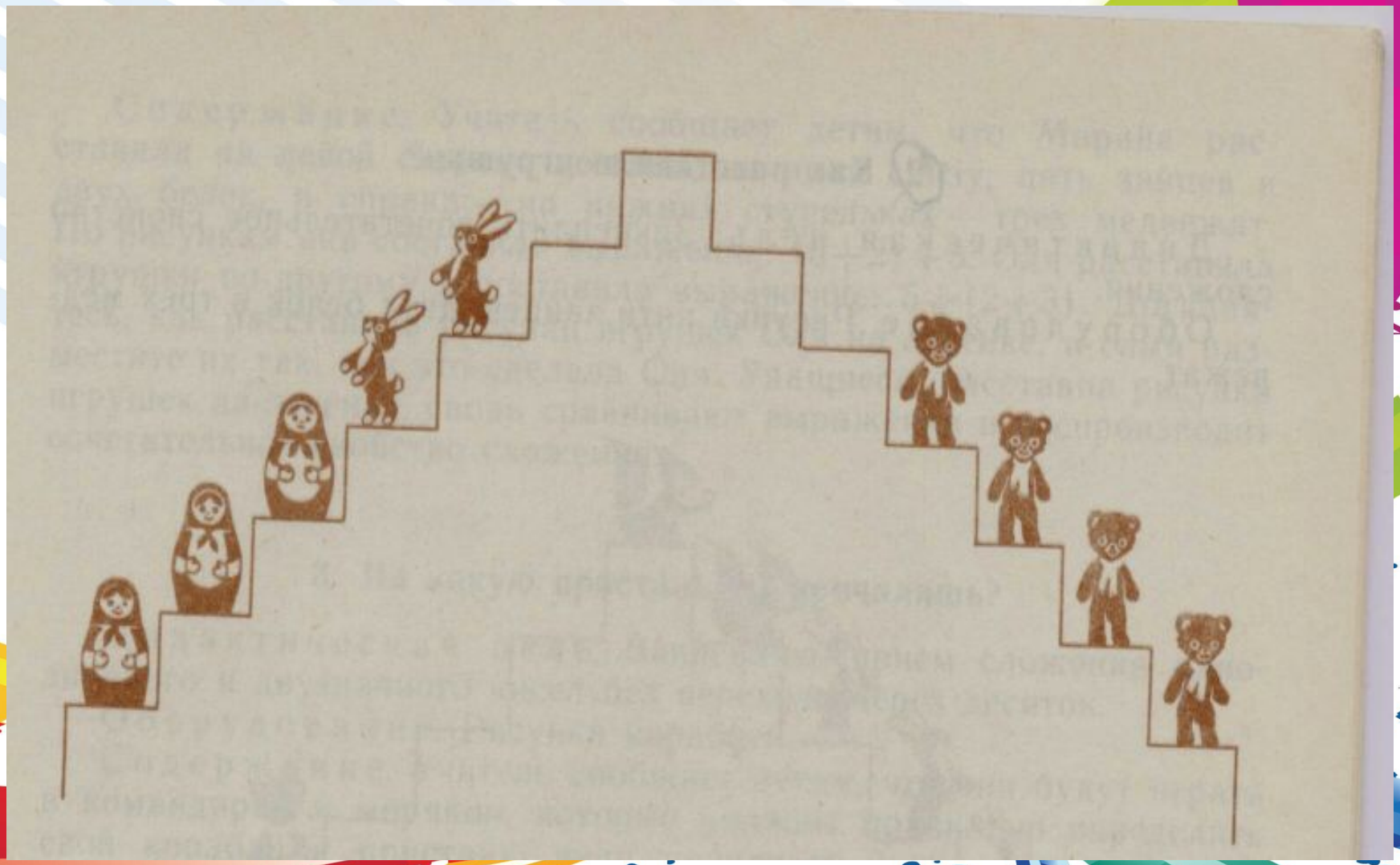

ОПРЕДЕЛИ МАРШРУТ КОРАБЛЯ

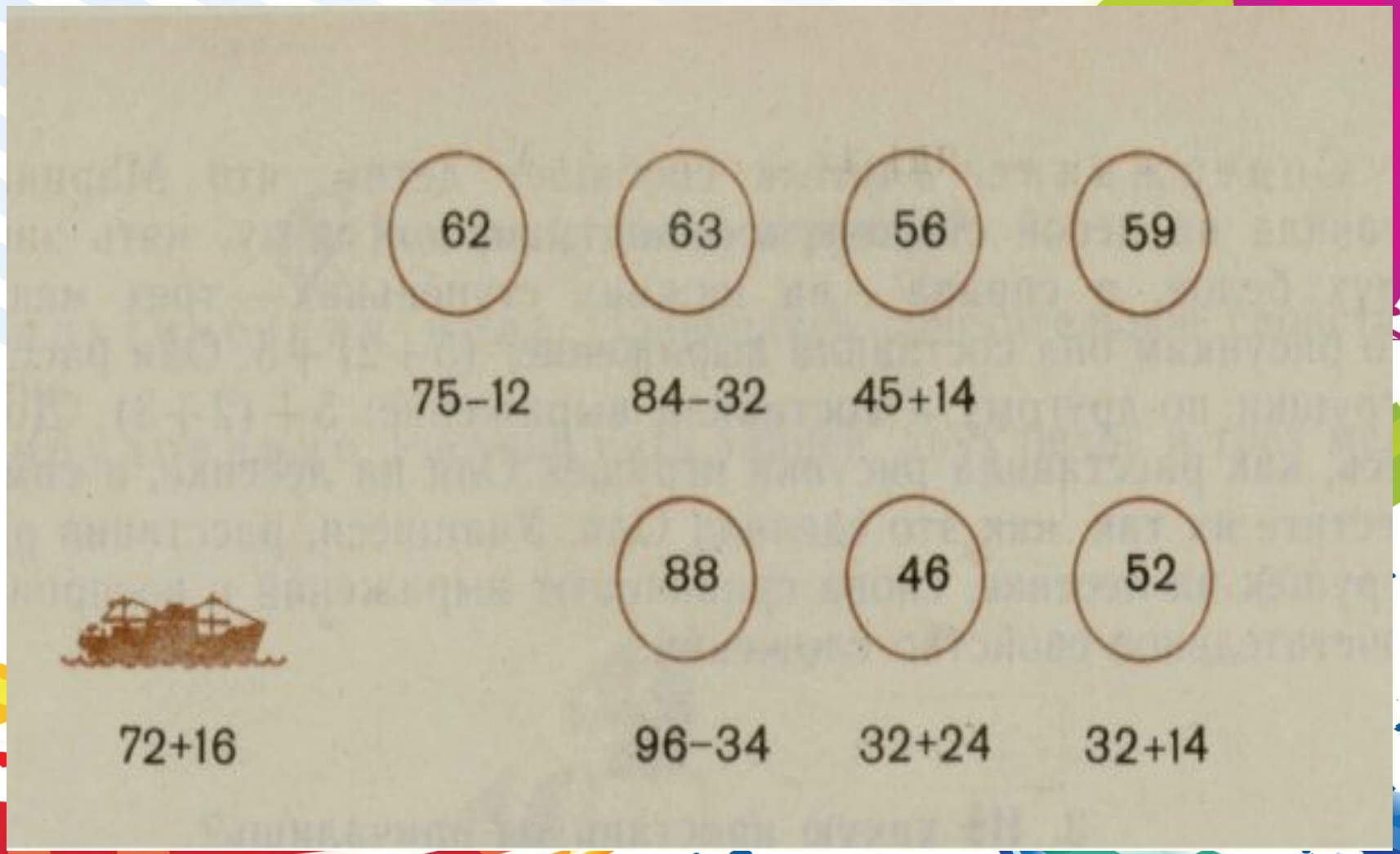

ГДЕ ПРОЙДЕТ СТЫКОВКА КОСМИЧЕСКИХ КОРАБЛЕЙ?

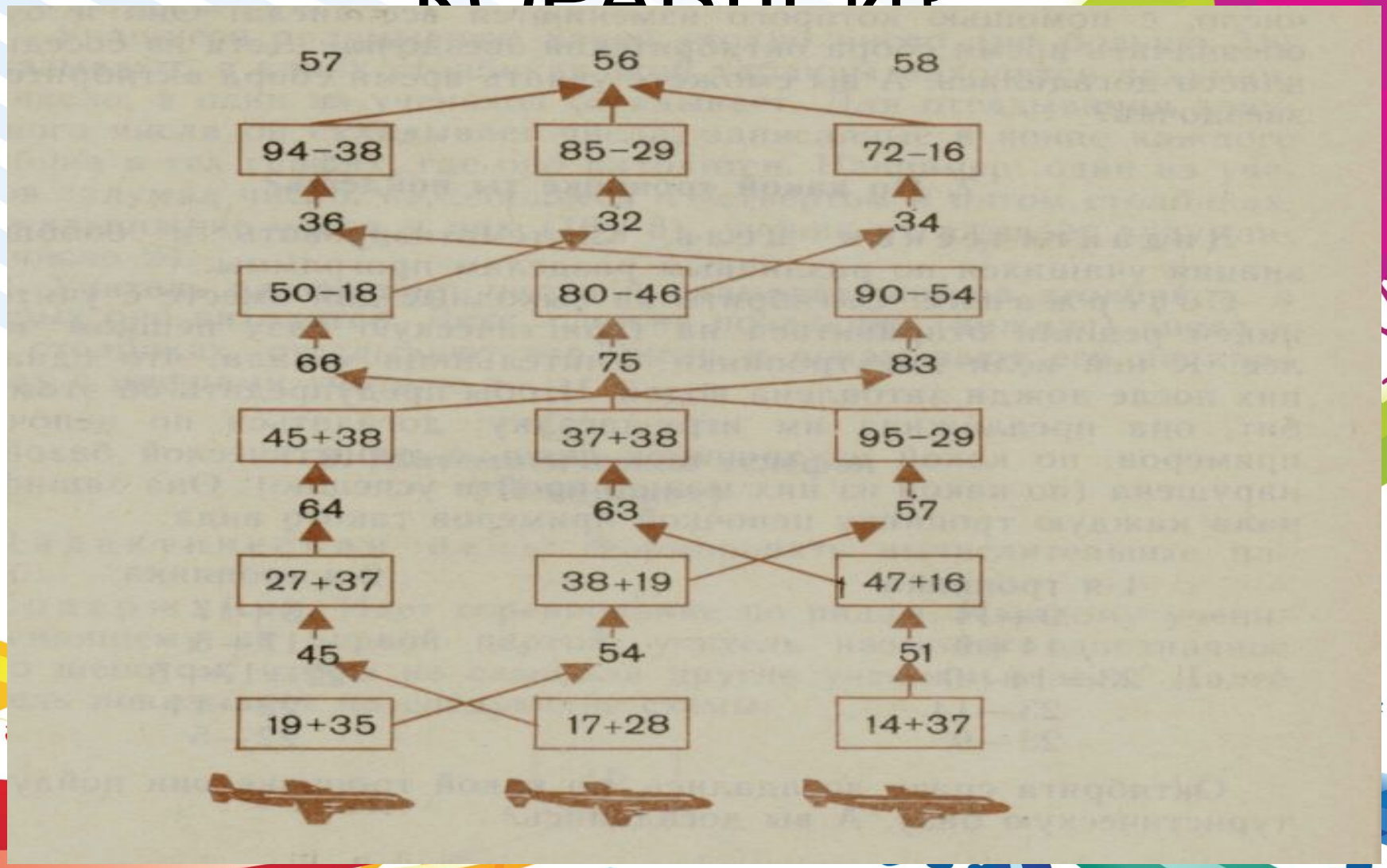

В КАКОЙ ДОМ ОТНЕСТИ ТЕЛЕГРАММУ?

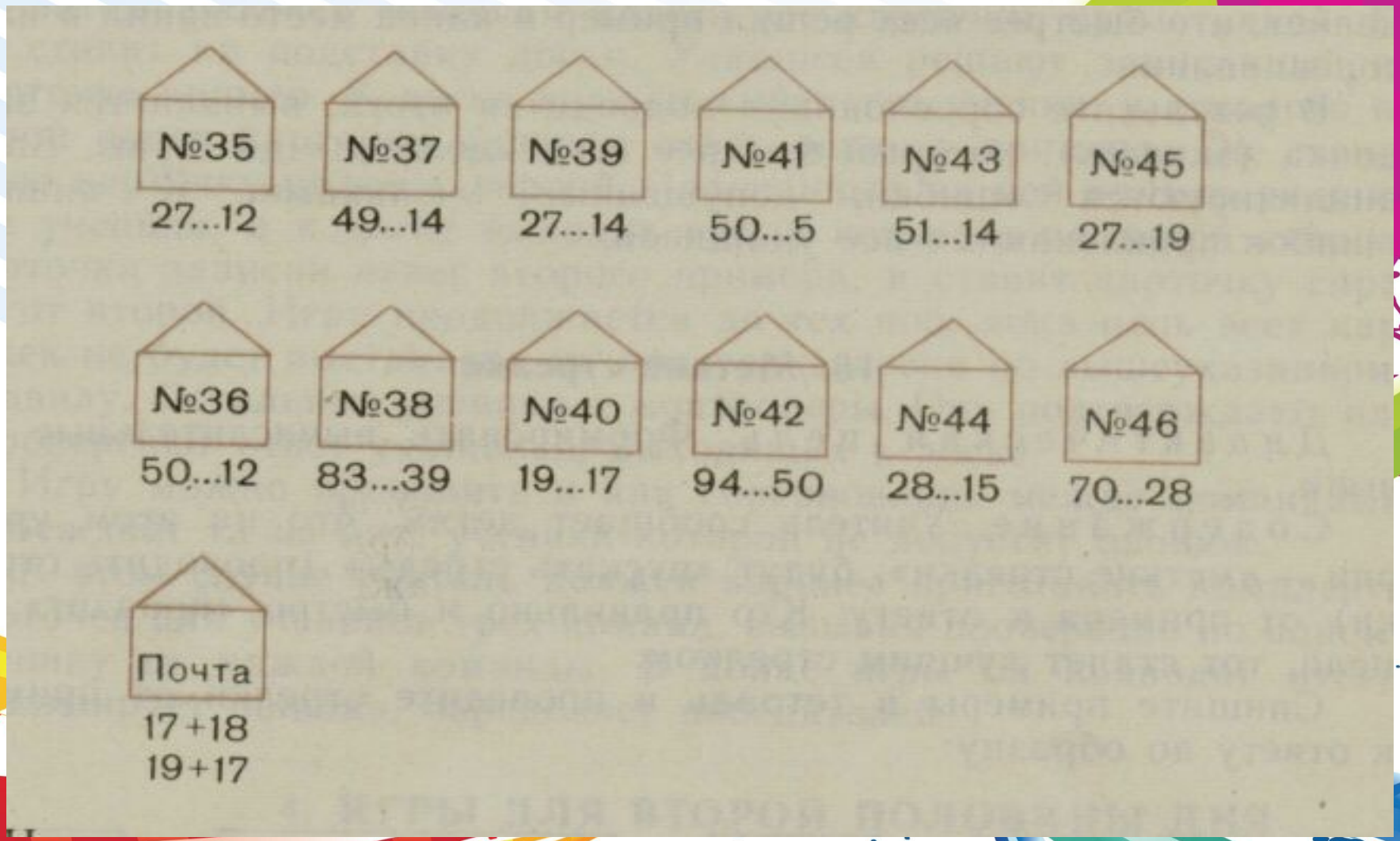

ГДЕ ПАКЕТ?

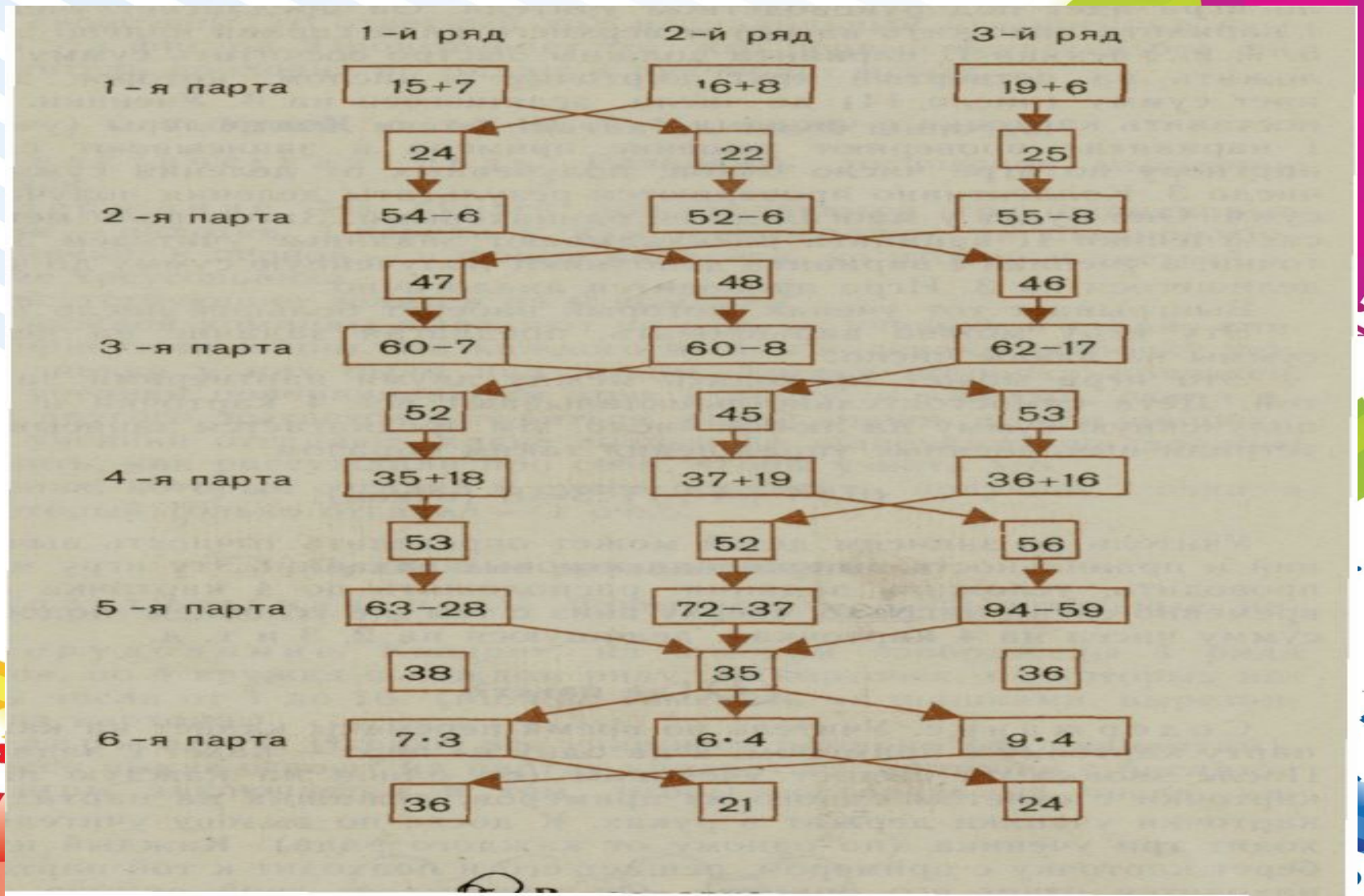
1-й ряд
2-й ряд
3-й ряд
1-я парта
15+7
16+8
19+6
24
22
25
2-я парта
54−6
52−6
55−8
47
48
46
3-я парта
60−7
60−8
62−17
52
45
53
4-я парта
35+18
37+19
36+16
53
52
56
5-я парта
63−28
72−37
94−59
38
35
36
6-я парта
7·3
6·4
9·4
36
21
24

В ЗООПАРКЕ

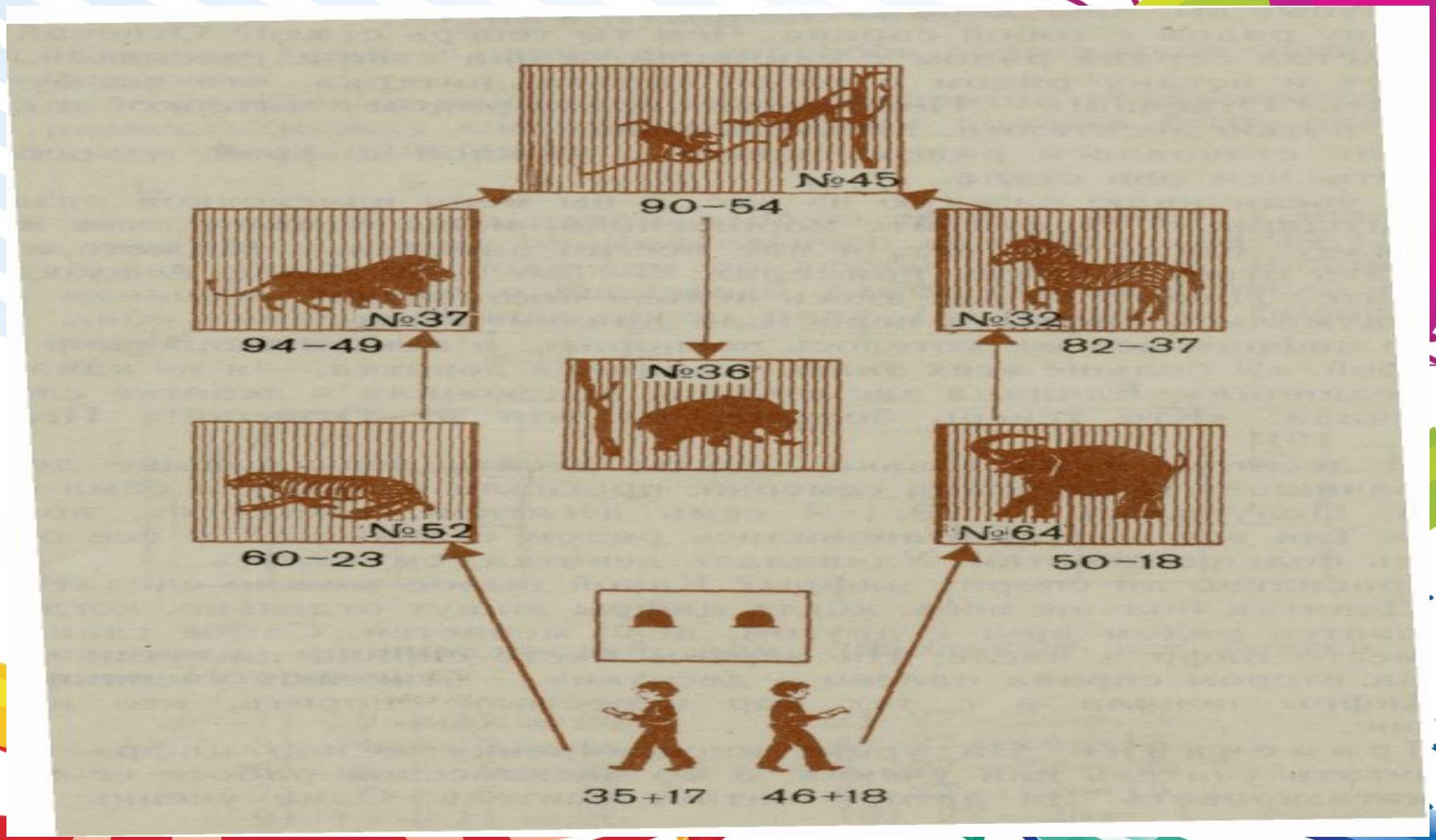