Окружающий мир.
Тема: «Кто что ест?
Цепи питания»

Математика.
Тема: «Решение задач»

животные

дышат

питаются

растут

развиваются

размножаются

умирают

животные

дышат

питаются

растут

развиваются

размножаются

умирают

Решите «цепочку»:

40:5 +40 :6 x9 -30 :7

6 кг

Решите задачу:

Когда заяц пробежал 54 м, лисица прошла всего 9 м. Во сколько раз больше расстояние, которое пробежал заяц, чем расстояние, которое прошла лисица?

в 6 раз

54 : 9 = 6 (раз)

Решите уравнение

$75 - x = 60$

$X = 75 – 60$

$X = 15$

$75 – 15 = 60$

$60 = 60$

ЗАДАЧА

Каждый из 6 ёжиков укатил из сада по 3 яблока. Кроме того, 5 груш ёжики укатили сообща. Сколько фруктов укатили ёжики из сада?

3х6+5=23 (фрукта)

Ответ: 23 фрукта укатили ёжики из сада.

Найдите значения выражения, вспомните порядок действий

$$(35 – 8) : 9 – 1 =$$

Длина тела белого медведя: 2 метра

Цепь питания

капуста → слизень → жаба

Составьте цепи питания

→ →

→ →

Животные

по типу питания

растительноядные

насекомоядные

хищные

всеядные

Все-все на свете, на свете нужны!
И мошки не меньше нужны, чем слоны.
Нельзя обойтись без чудищ нелепых
И даже без хищников, злых и свирепых!
Нужны все на свете, нужны все подряд –
Кто делает мёд и кто делает яд.
А если нам кто-нибудь лишним покажется,
То это, конечно, ошибкой окажется.

- Мне было интересно узнать…
- Мне было легко …
- Мне было трудно…