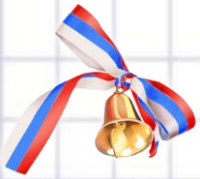

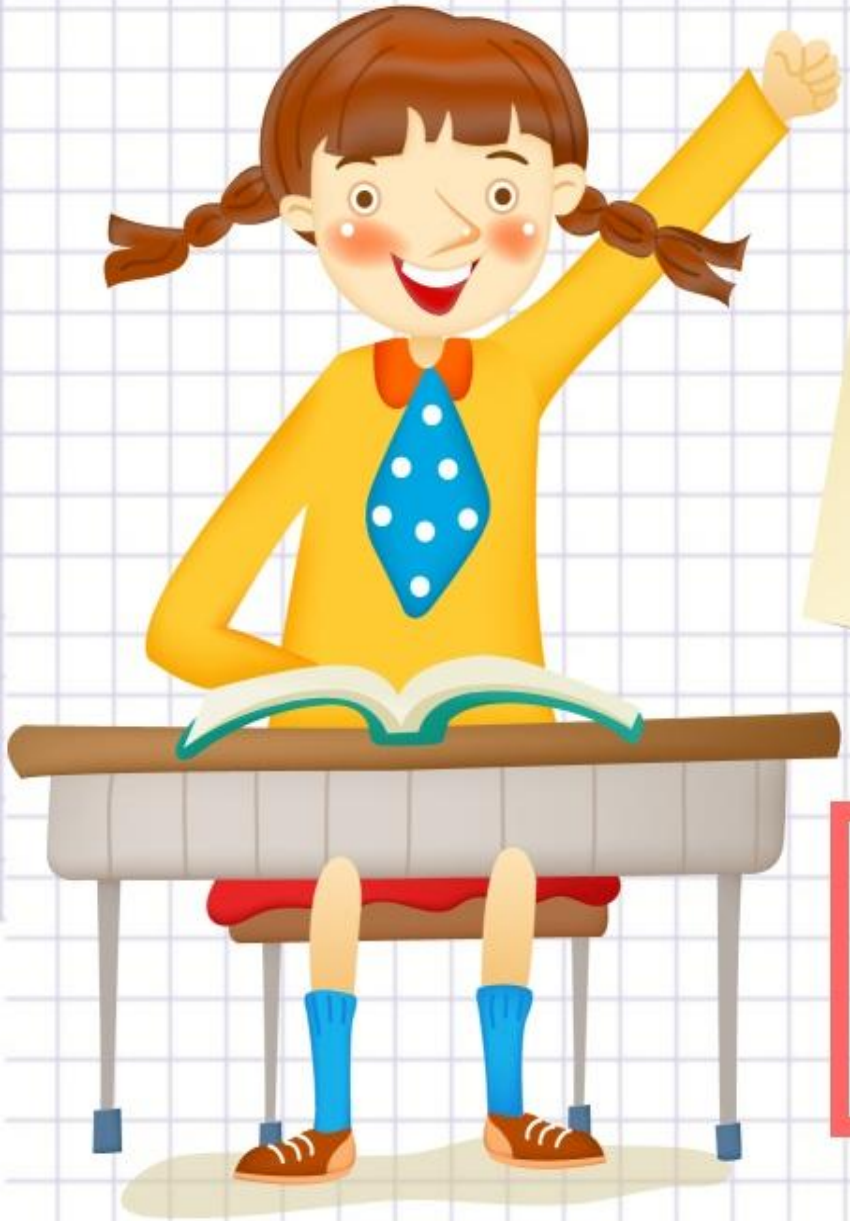

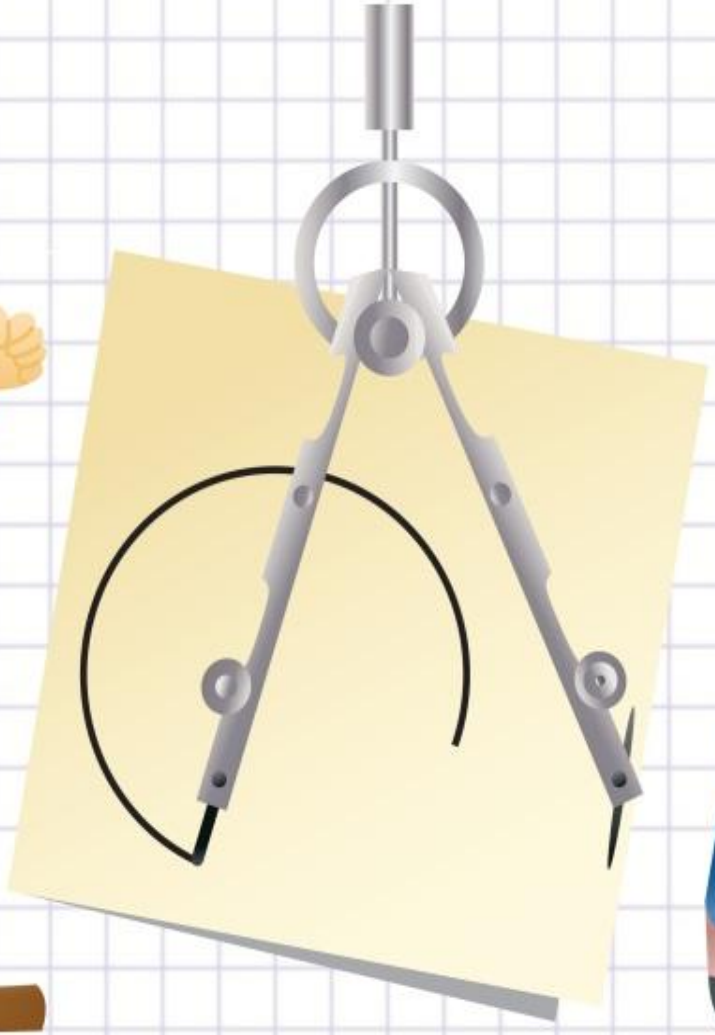

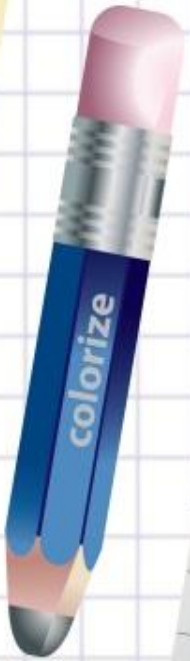

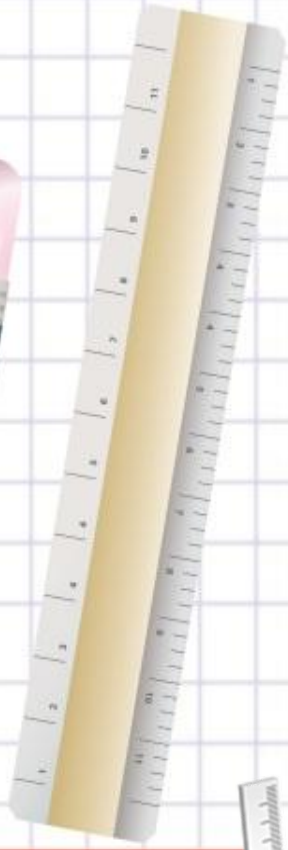

математика

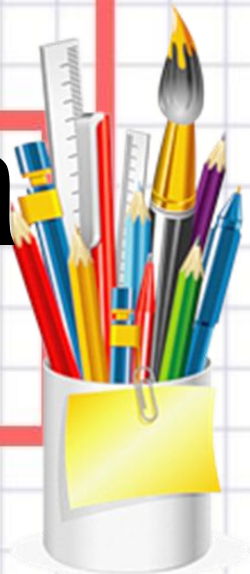

- За тремя идет четыре
- Острый локоть оттопыря.

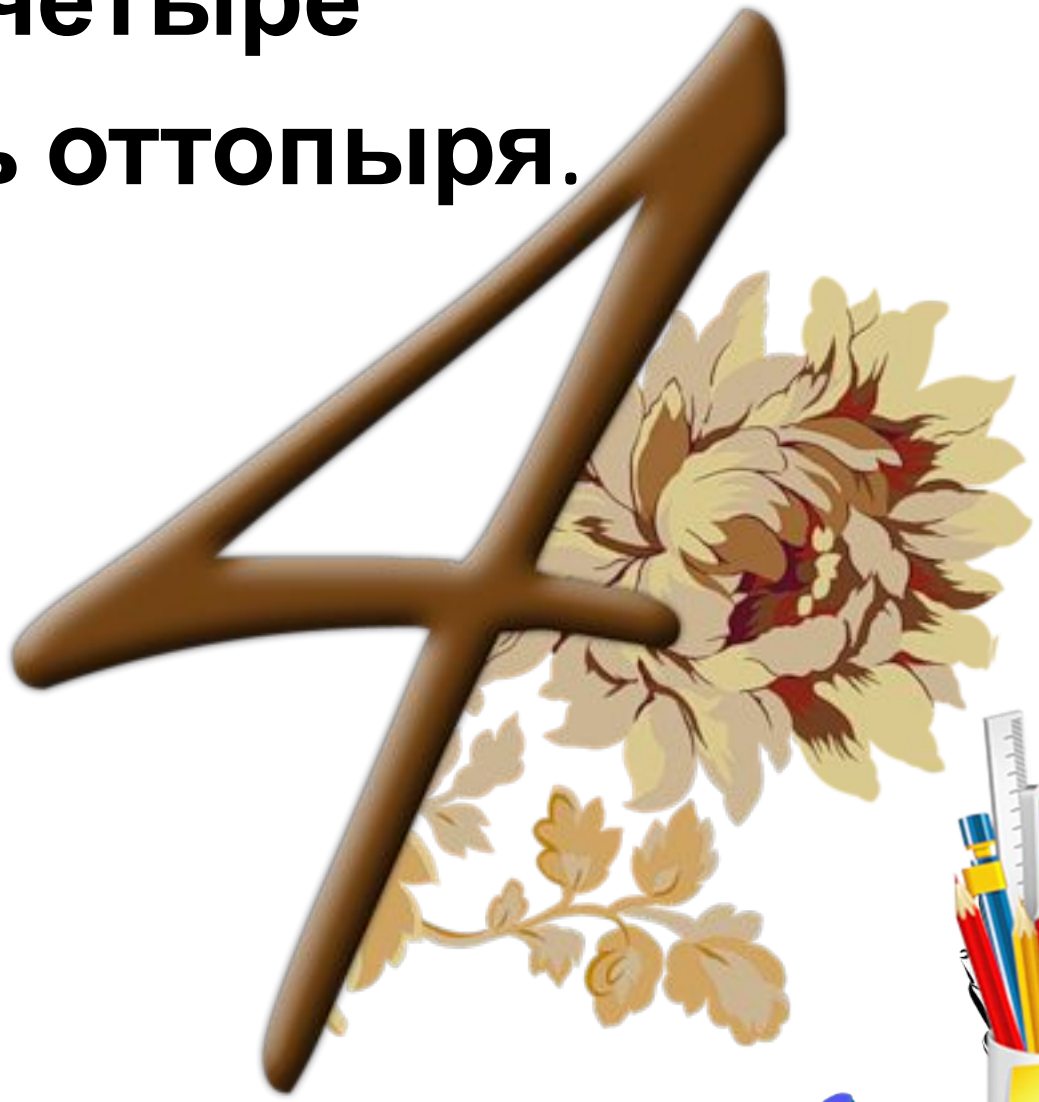

На что похожа цифра 4 ?

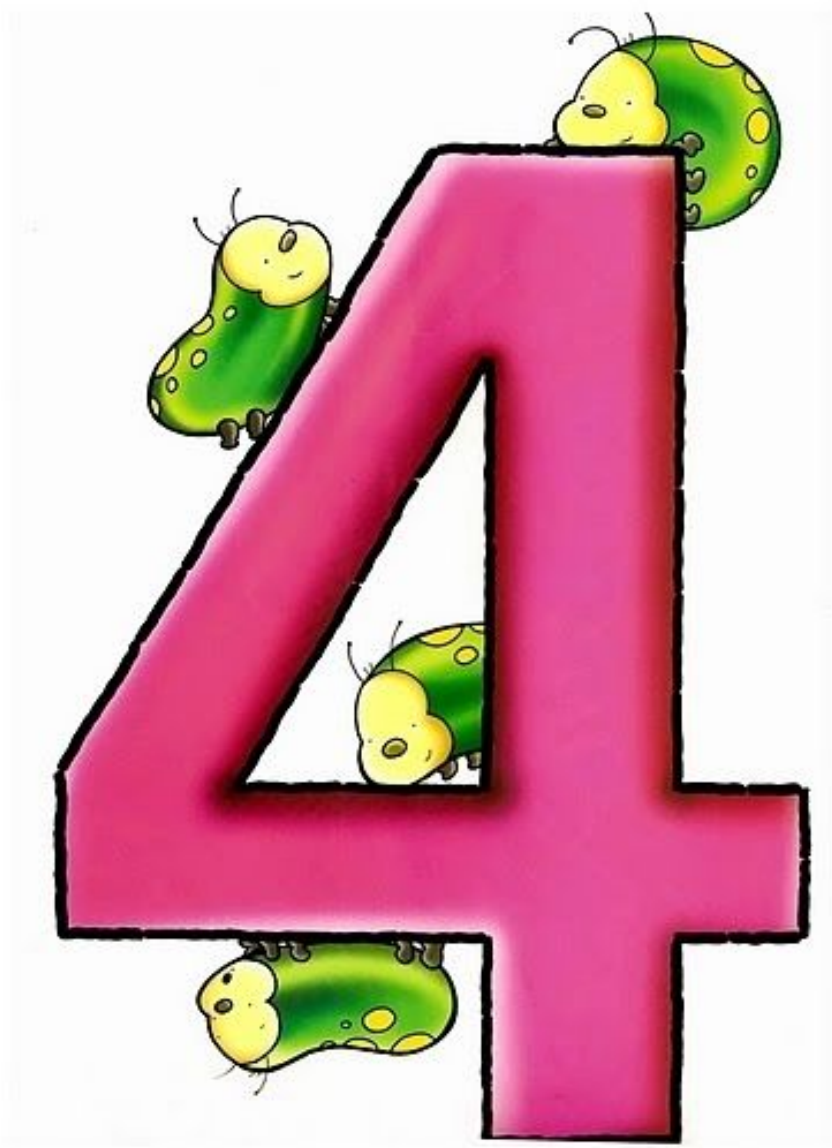

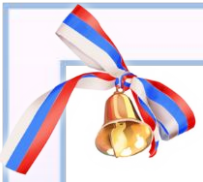

4

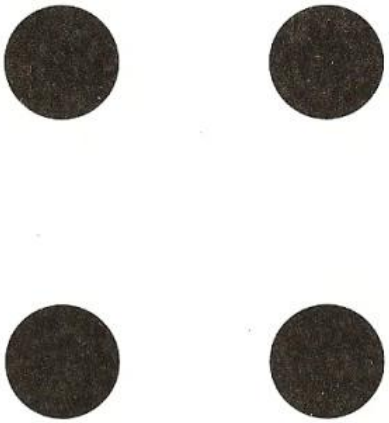

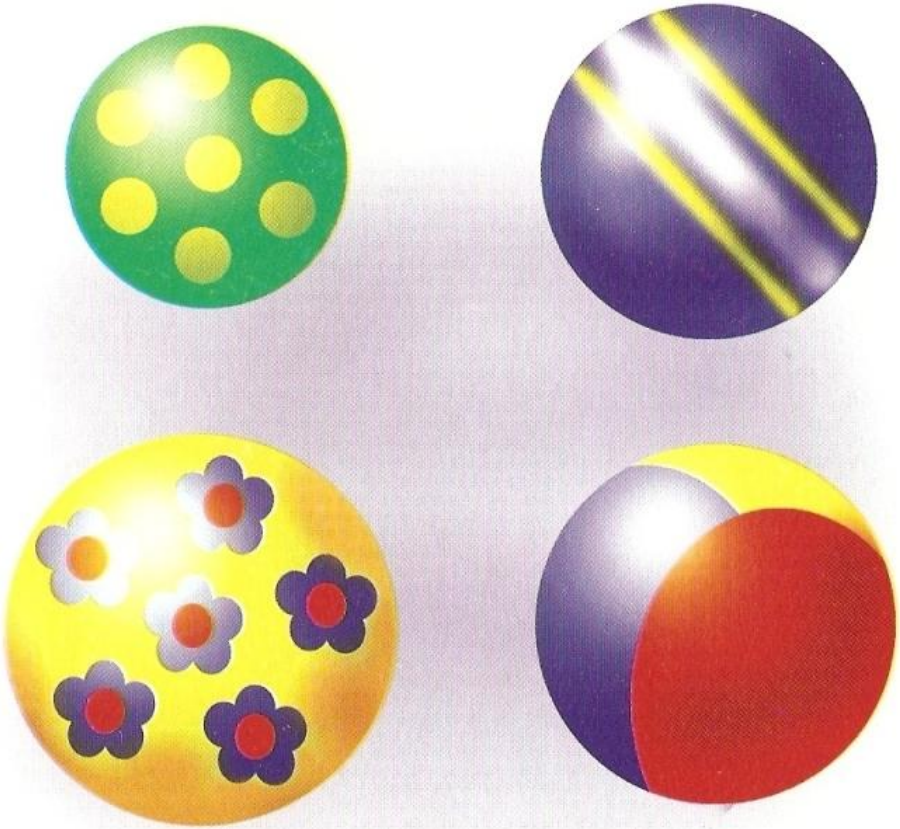

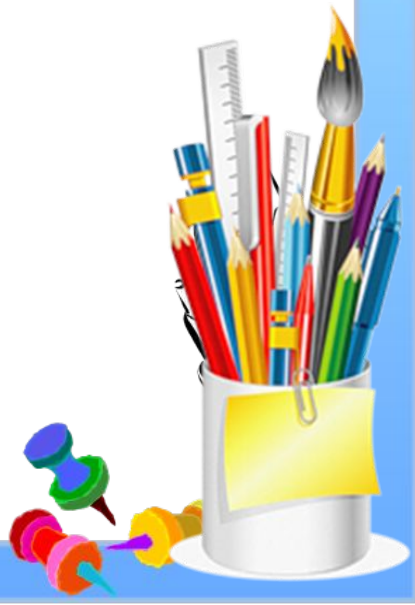

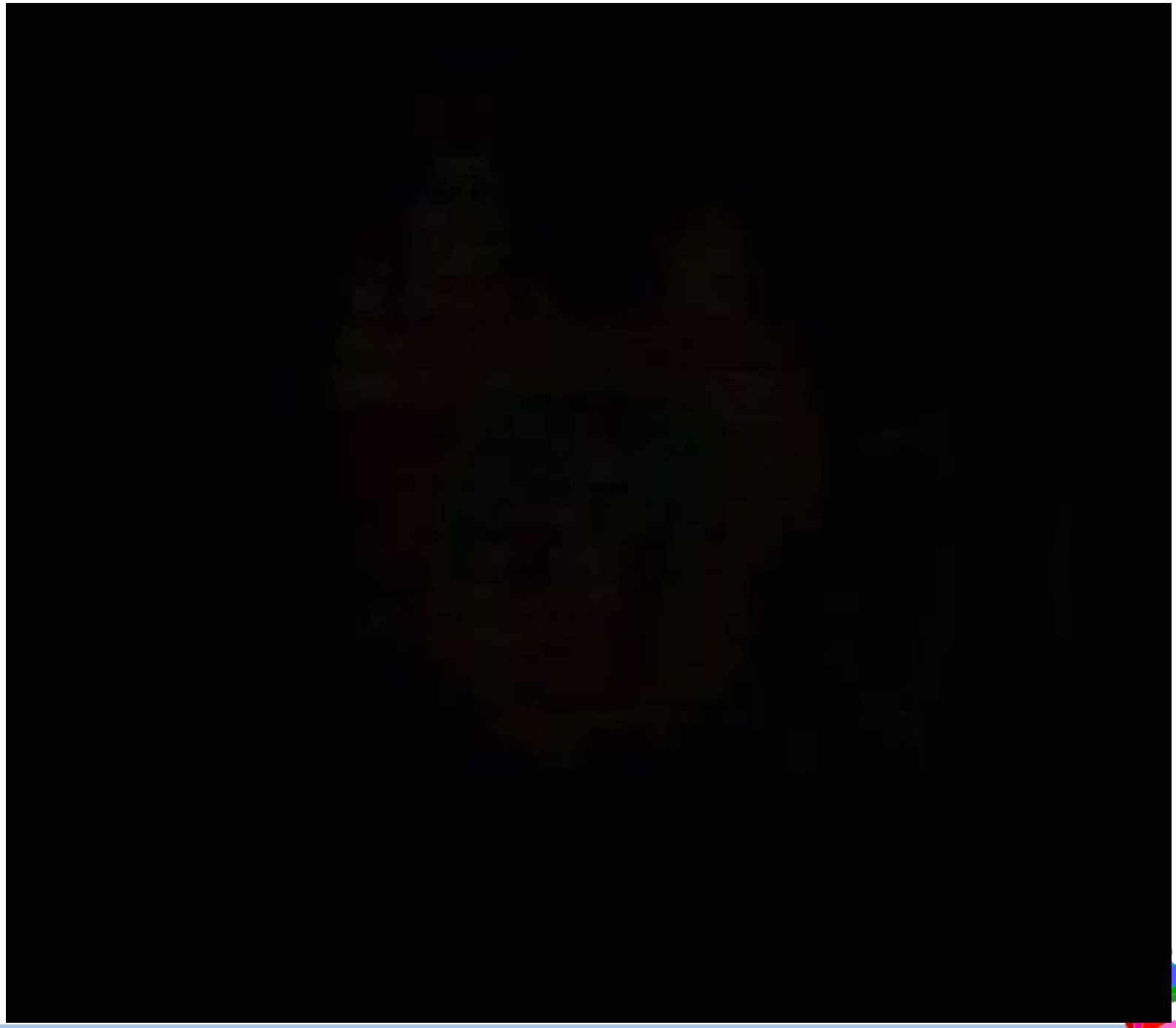

Впиши в окошечки соседей чисел.

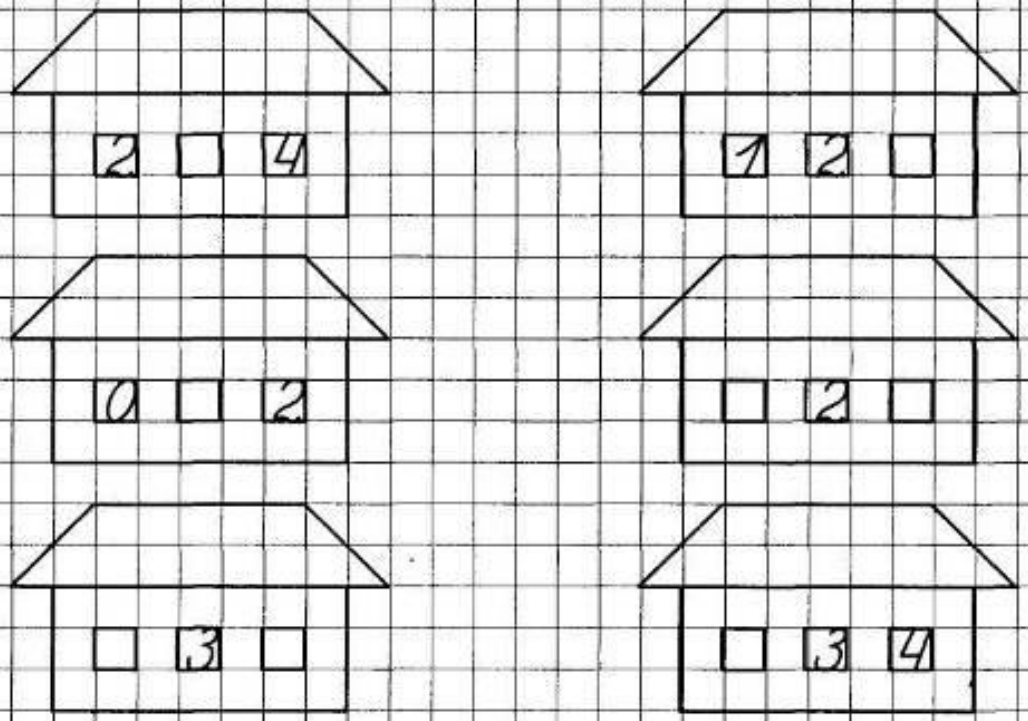

Посмотри на картинку и объясни, как составлено число четыре.

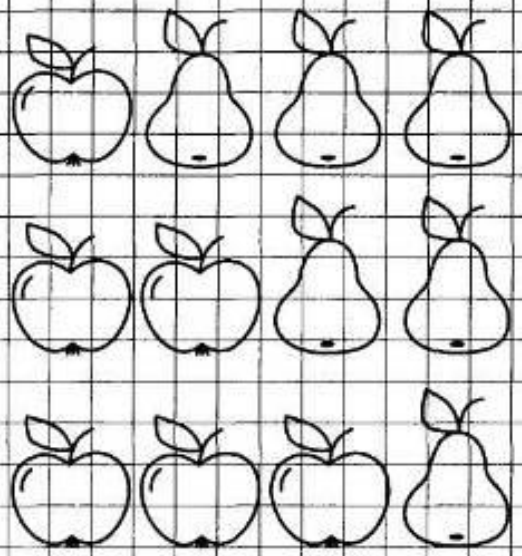

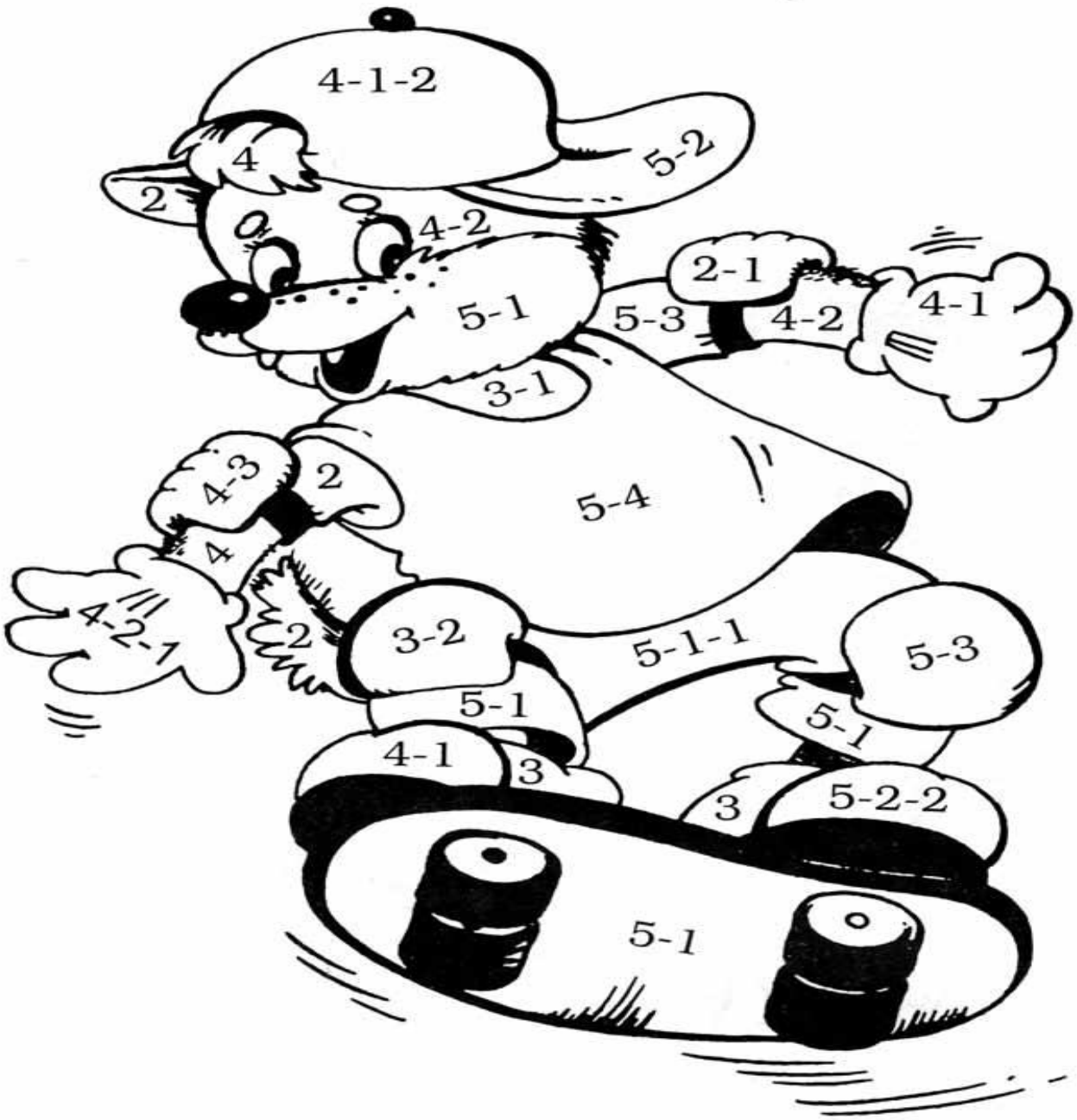

1 — зелёный; 2 — серый; 3 — малиновый; 4 — оранжевый