Математика 1 класс «Ноль и десять» УМК «Планета знаний»

УЧИТЕЛЬ: КЛИМЕНКО ЛЮДМИЛА ПАВЛОВНА
МБОУ ООШ № 38 Г. НОВОШАХТИНСК

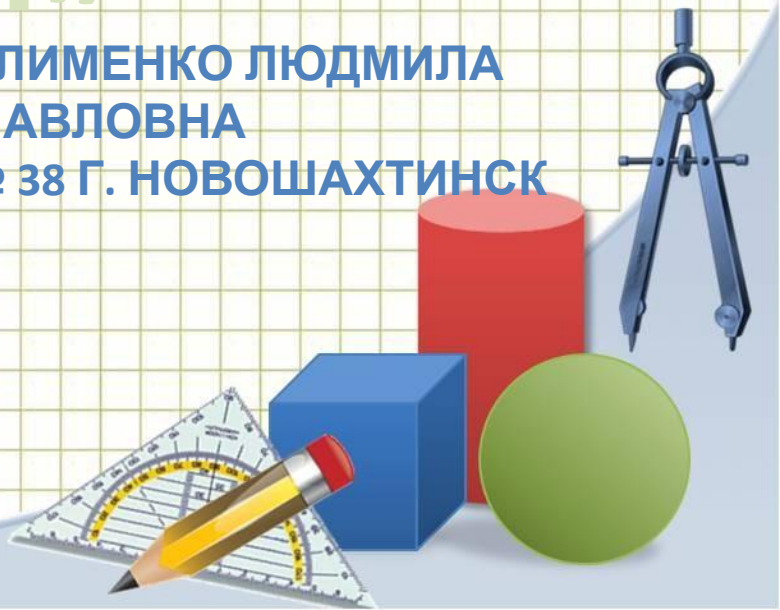

Устный счет

3 > □

9 > □

3 < □

4 < □

□ < 8

□ > 9

СОБЕРИТЕ БУСЫ

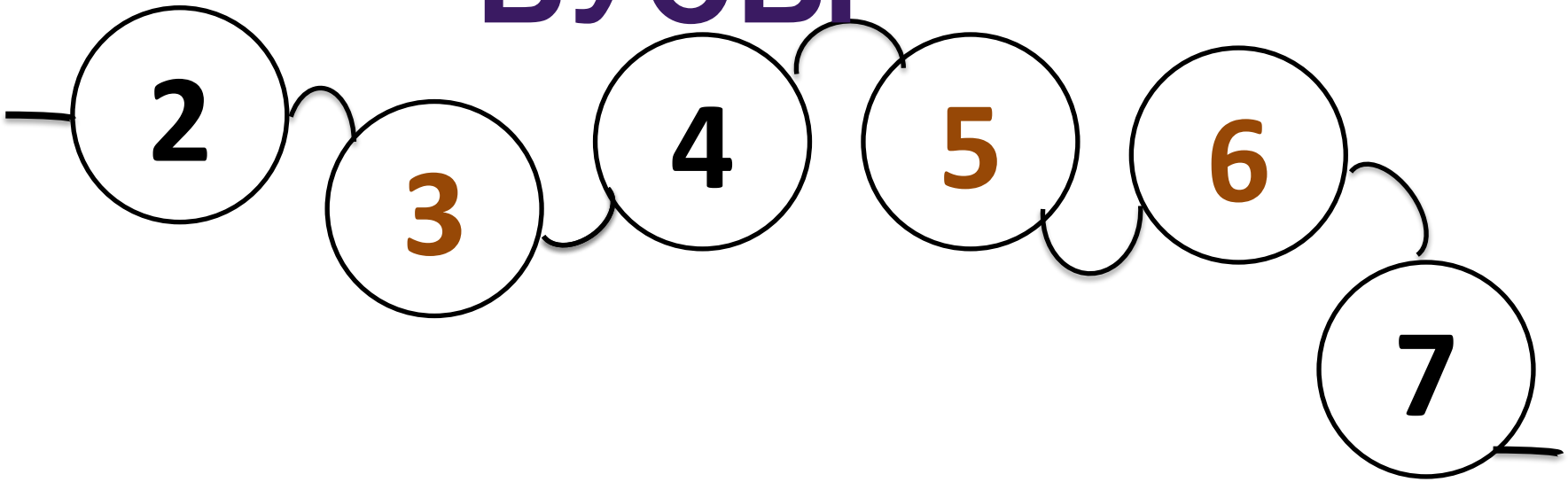

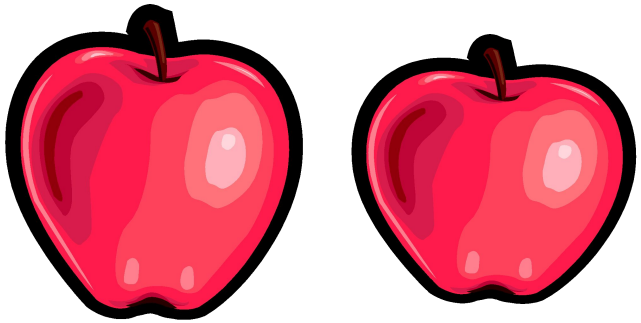

2

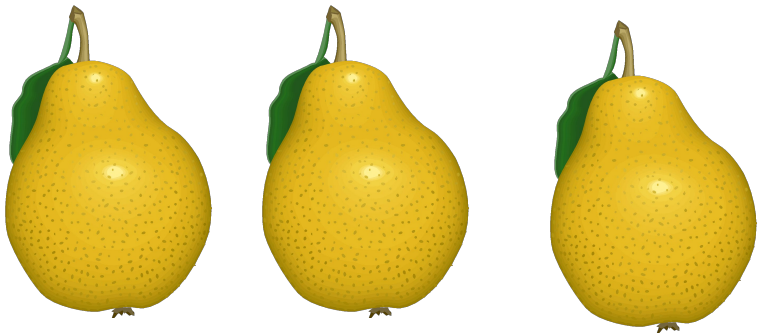

3

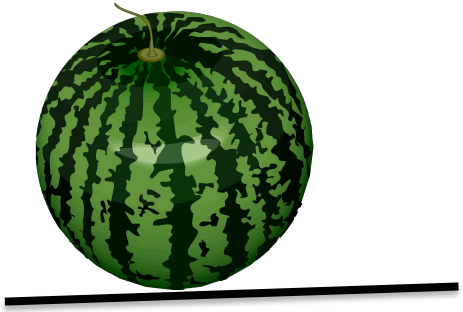

1

?

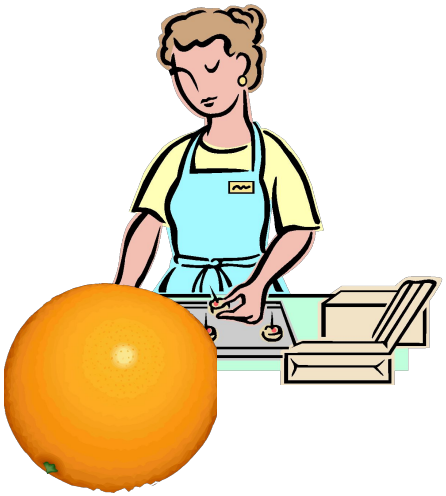

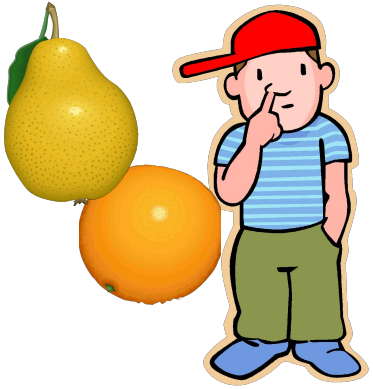

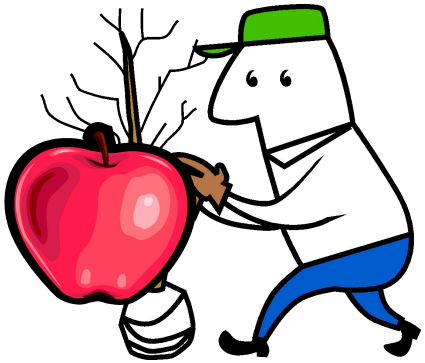

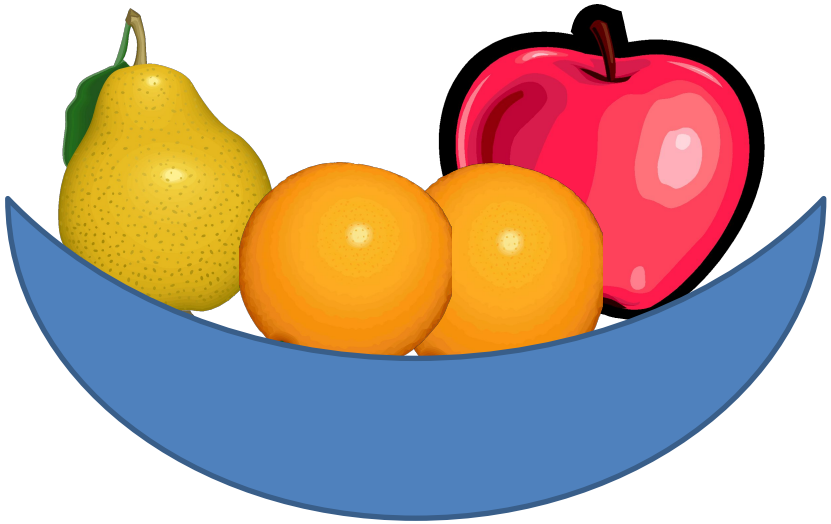

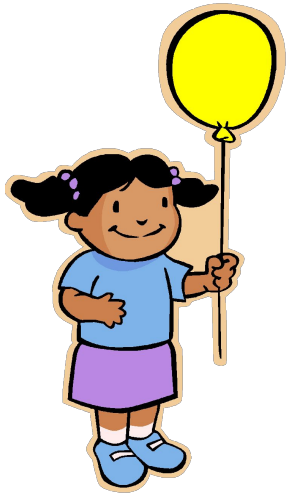

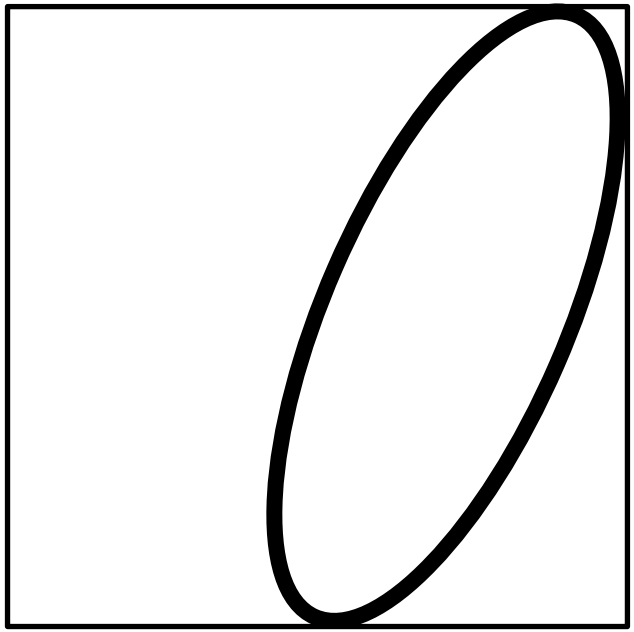

ЦИФРА ВРОДЕ БУКВЫ

О –

ЭТО НОЛЬ ИЛИ

НИЧЕГО.

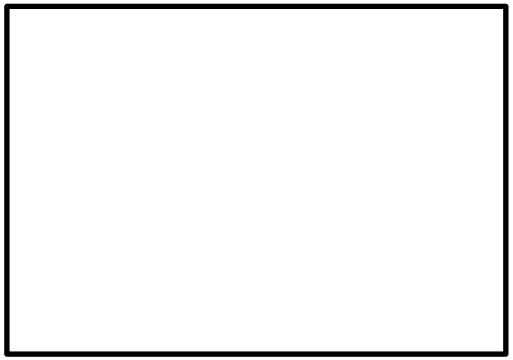

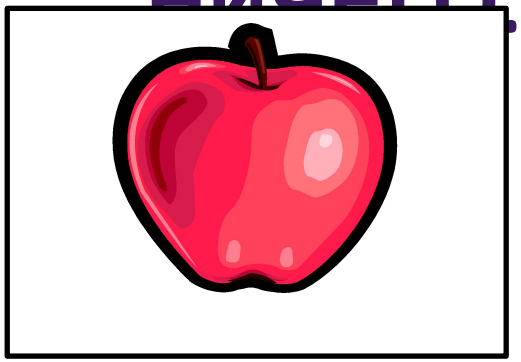

0 < 1

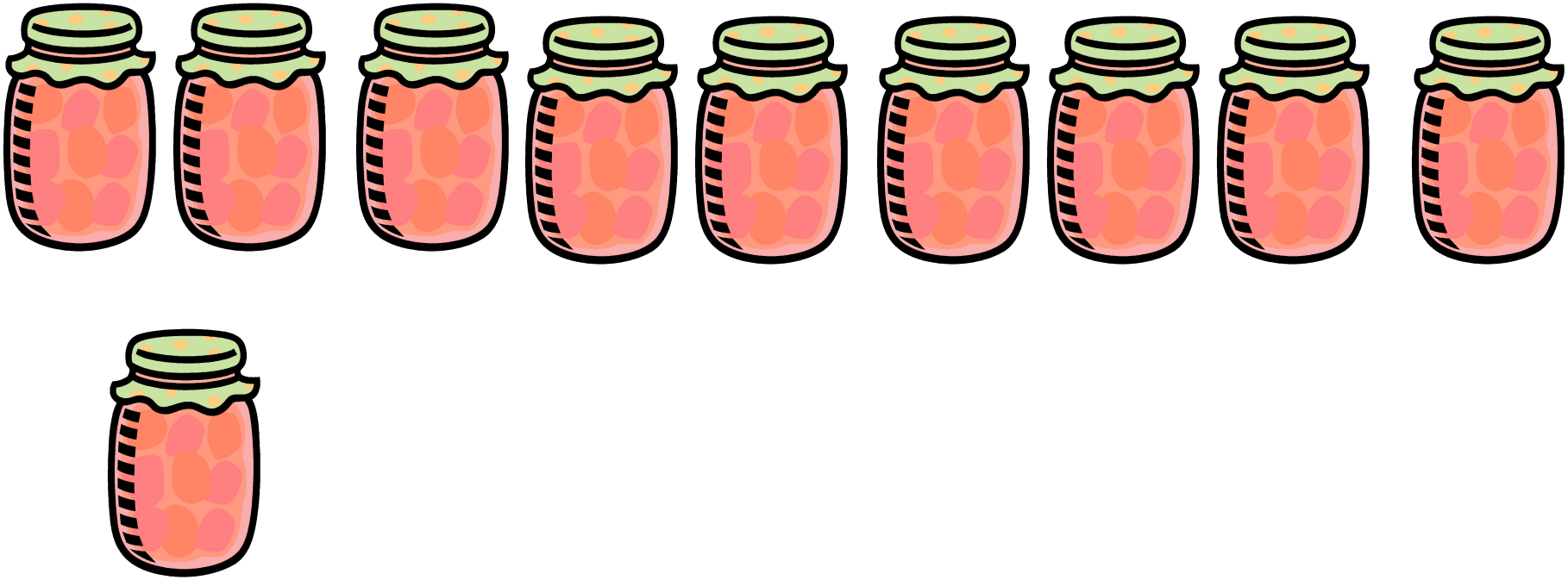

$$9 < 10$$

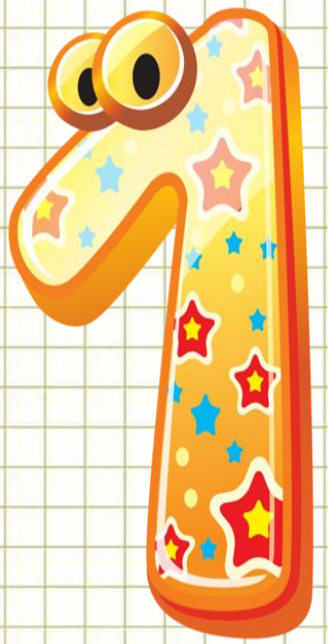

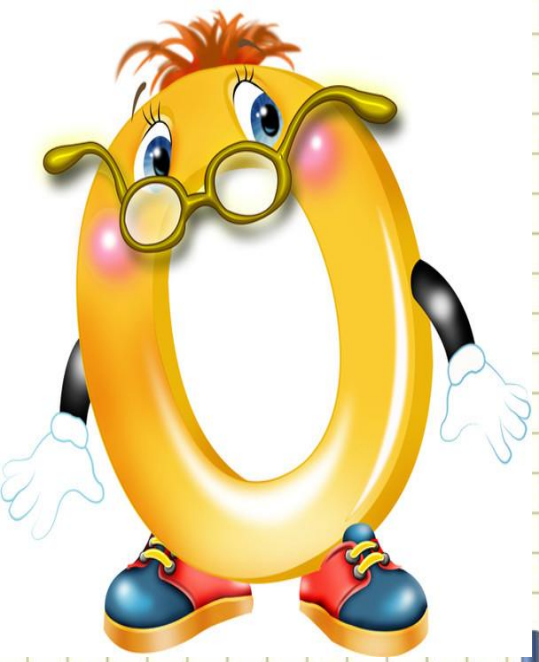

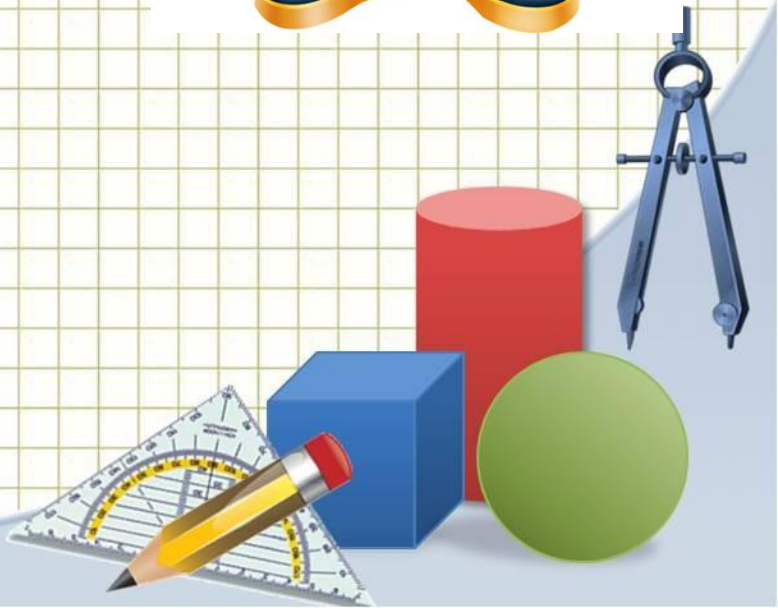

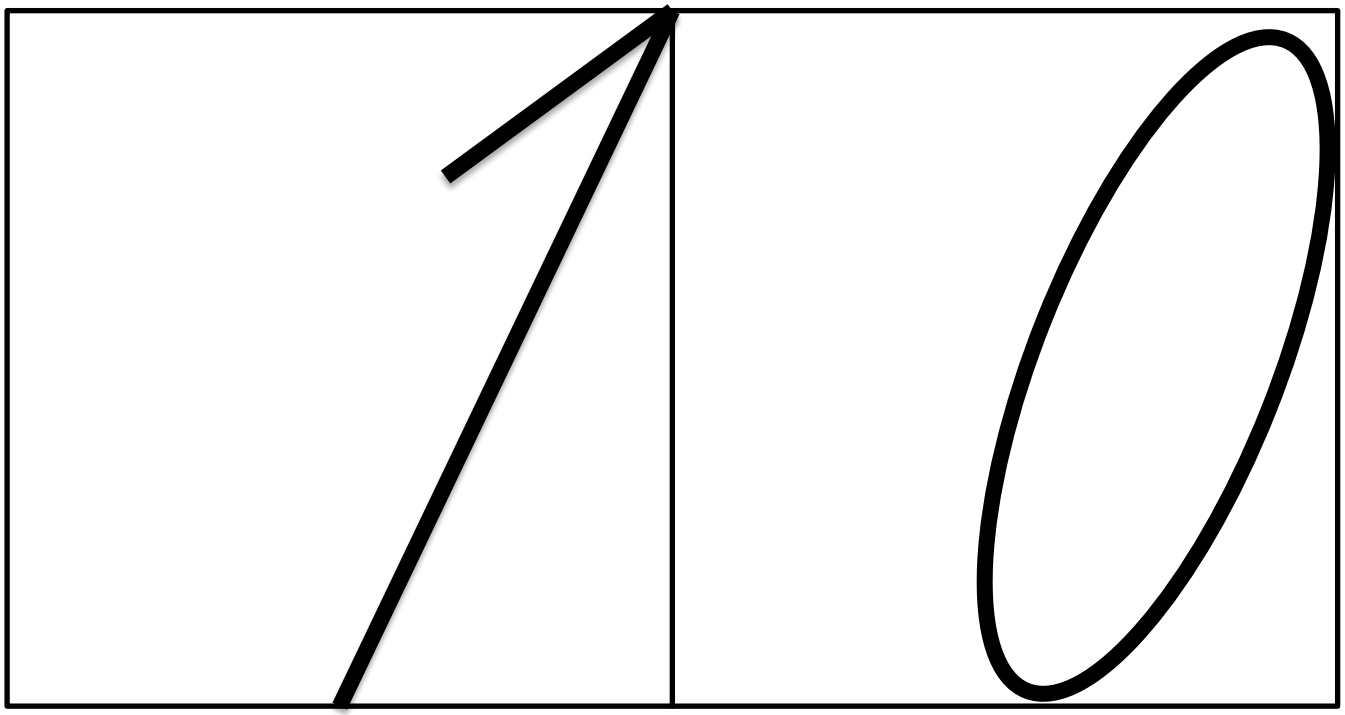
10

Работа в тетради

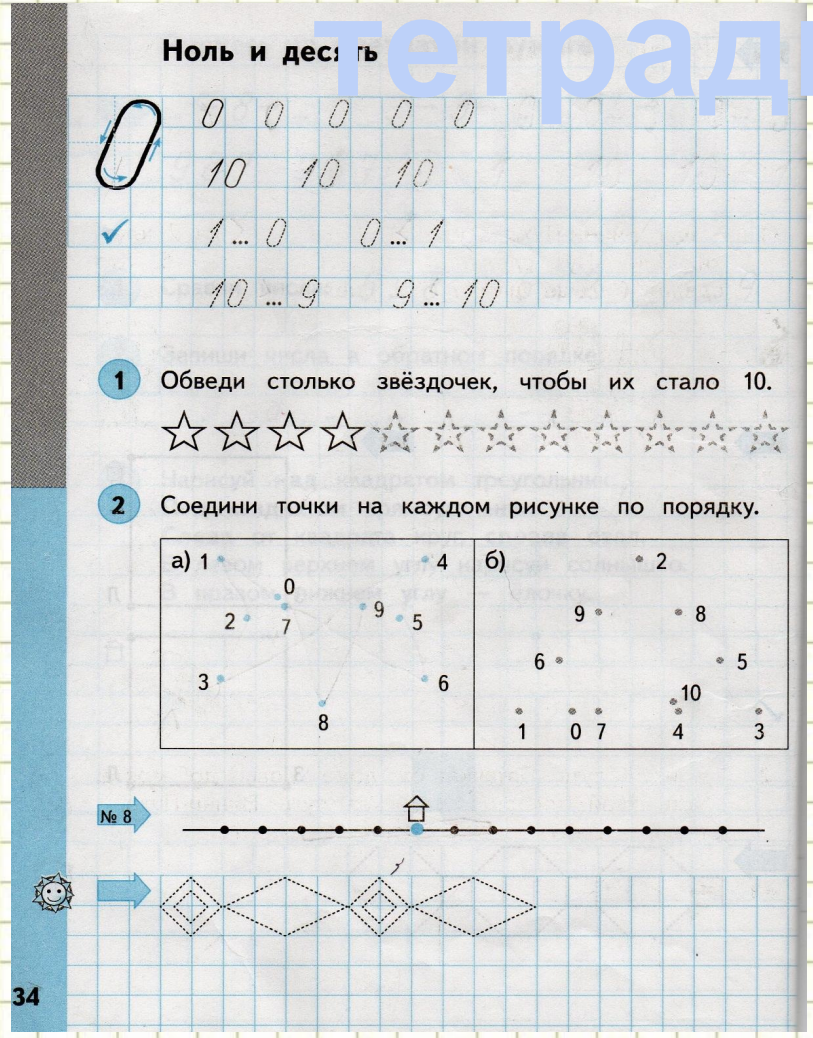

Ноль и десять

0 0 0 0 0

10 10 10

1 ... 0 0 ... 1

10 ... 9 9 ... 10

1 Обведи столько звёздочек, чтобы их стало 10.

2 Соедини точки на каждом рисунке по порядку.

а) 1 4 0 2 7 9 5 3 6 8

б) 2 9 8 6 5 10 1 0 7 4 3

№ 8

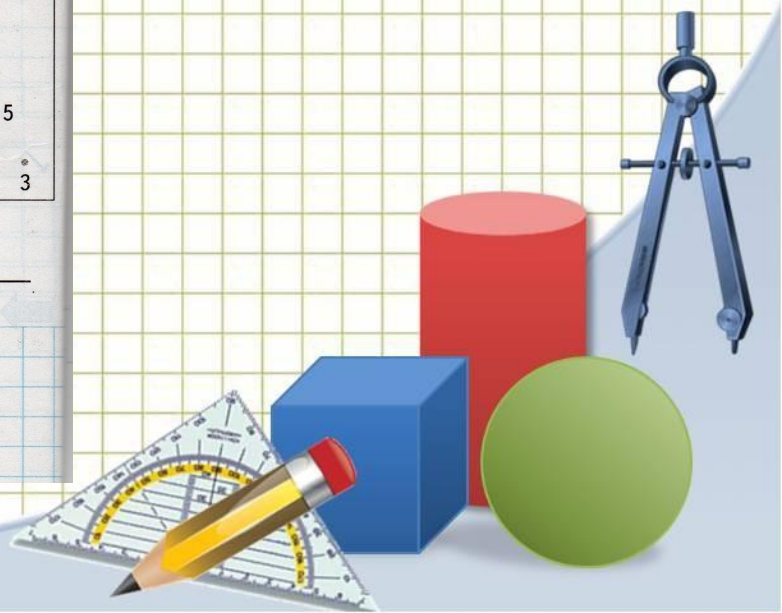

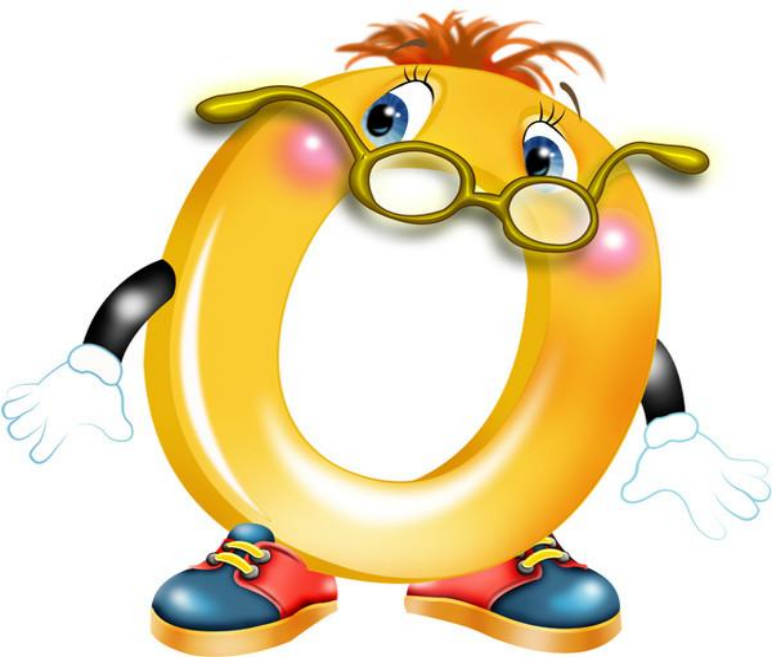

Оцени свою работу!

-было интересно.

-были трудности.

-было не интересно.