Задачи на сложение и вычитание в пределах 10

Презентацию подготовила
учитель начальных классов
высшей квалификационной
категории
Титова Галина Дмитриевна
МБУ СОШ №48
Г. Нижнеудинск
2014 год

Приготовились, друзья? Начинать урок пора.
Посмотрите, всё в порядке?
Есть учебник? Есть тетрадка?
Ну а ручка есть у вас?
В добрый путь и в добрый час!

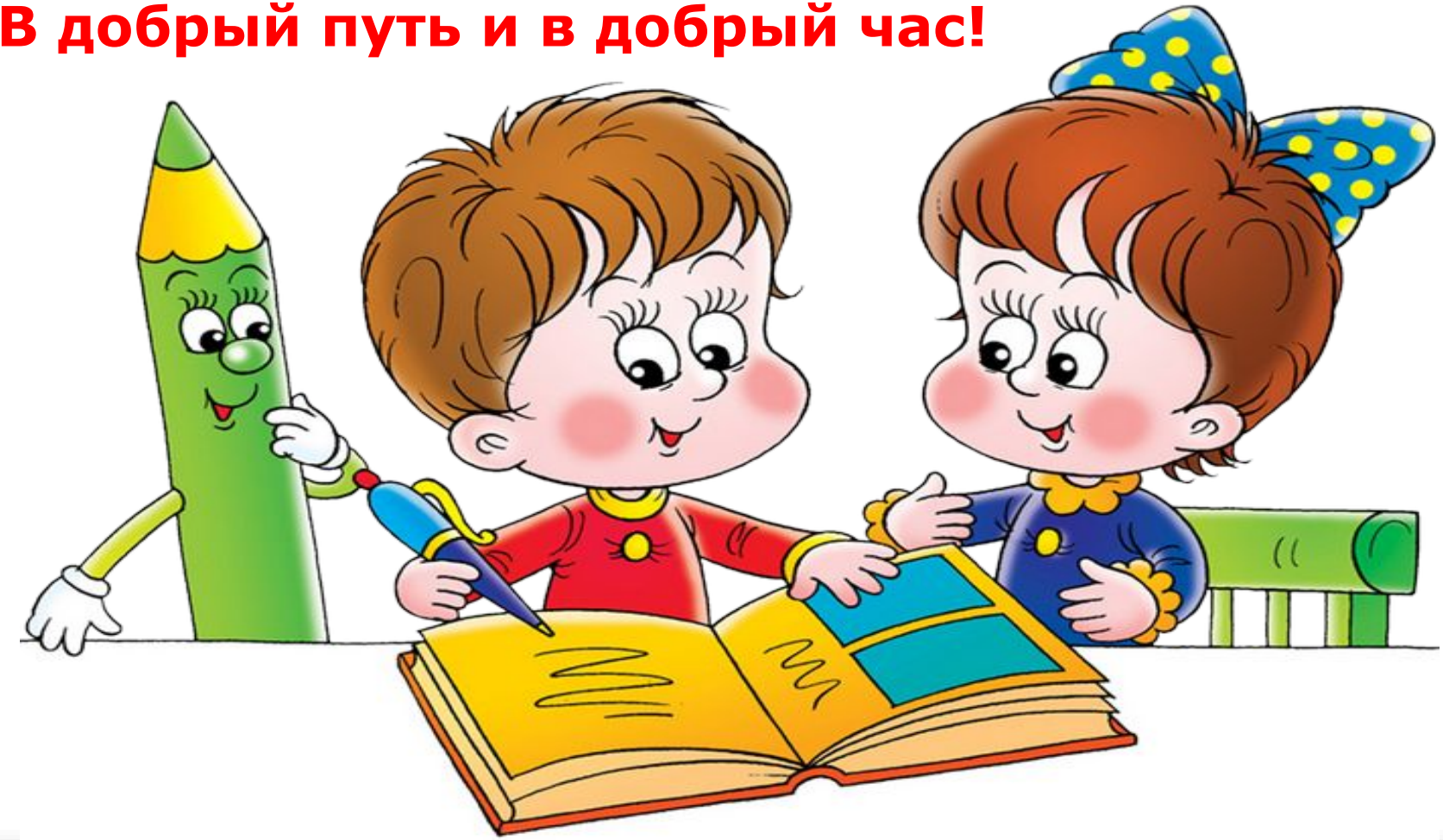

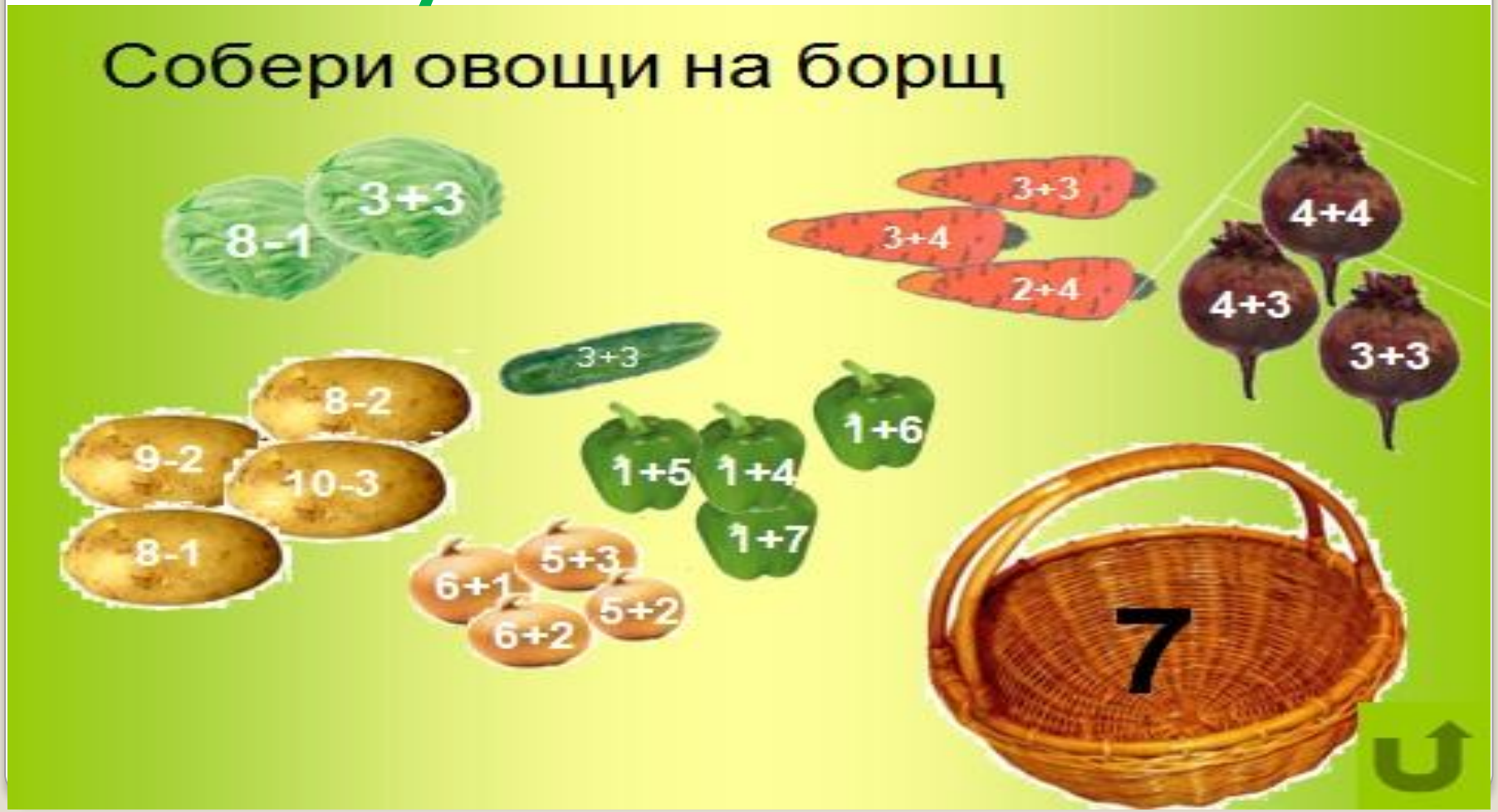

Есть морковка, перец, свёкла, картофель и капуста,
Для начала сварим борщ , посчитаем устно.

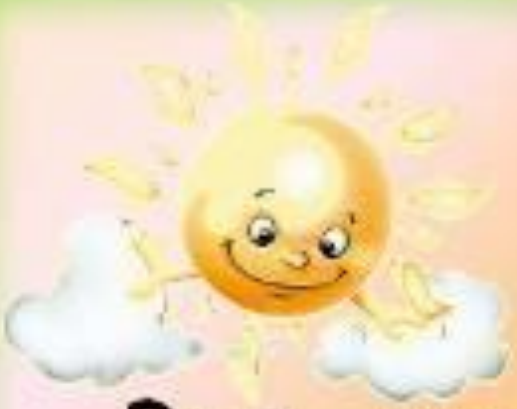

Вот девять маленьких ребят,
Они на двух скамьях сидят.
Семь ребятишек на одной,
А сколько деток на другой?

2

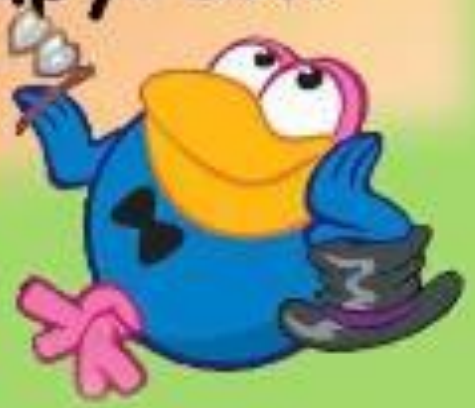

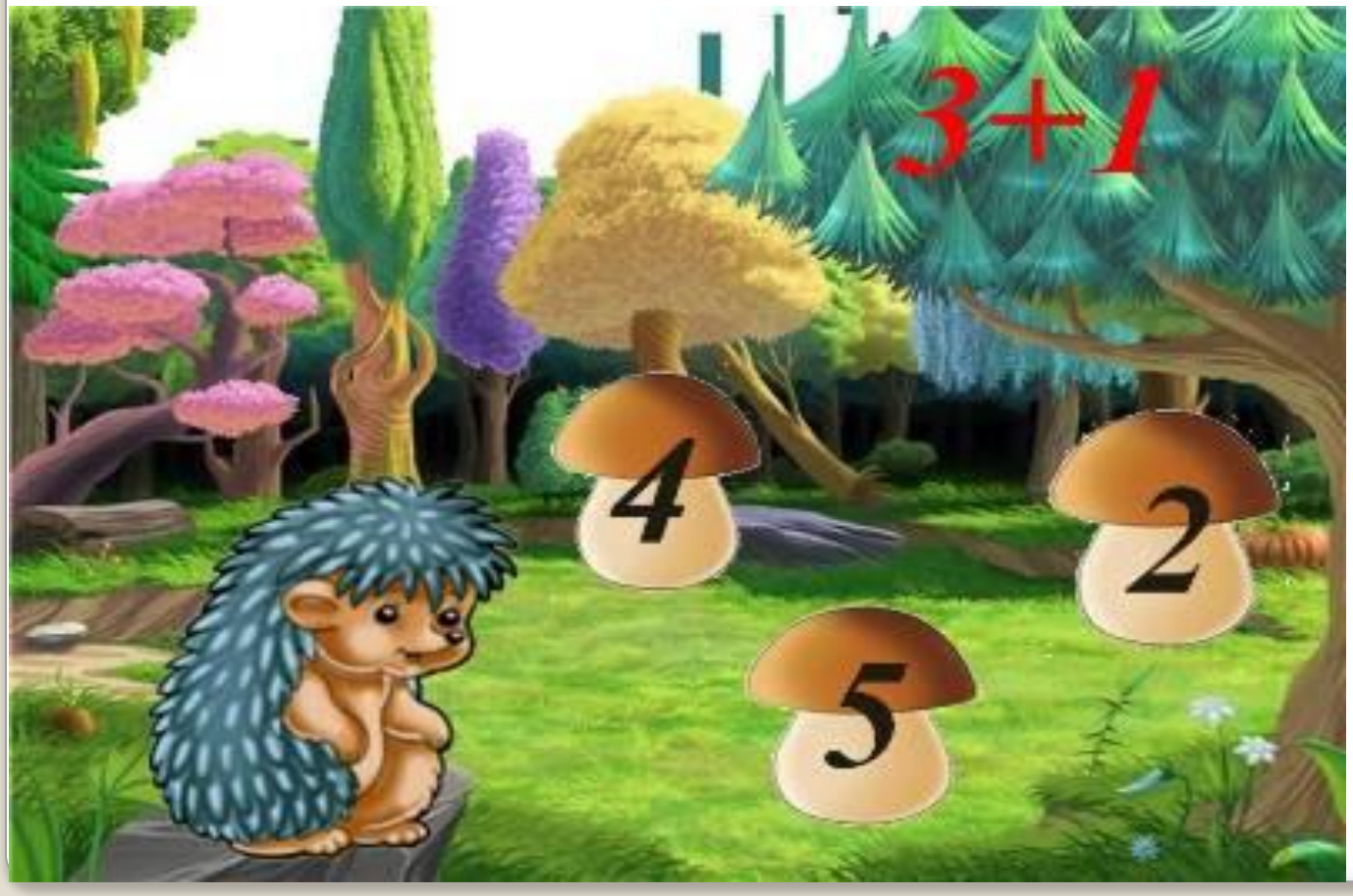

Ёж колючий в лес пришёл,
Три гриба он там нашёл.
К дереву он подошёл, там ещё один нашёл.
У кого ответ готов,
Сколько ёж сорвал грибов?

2

5

4

6

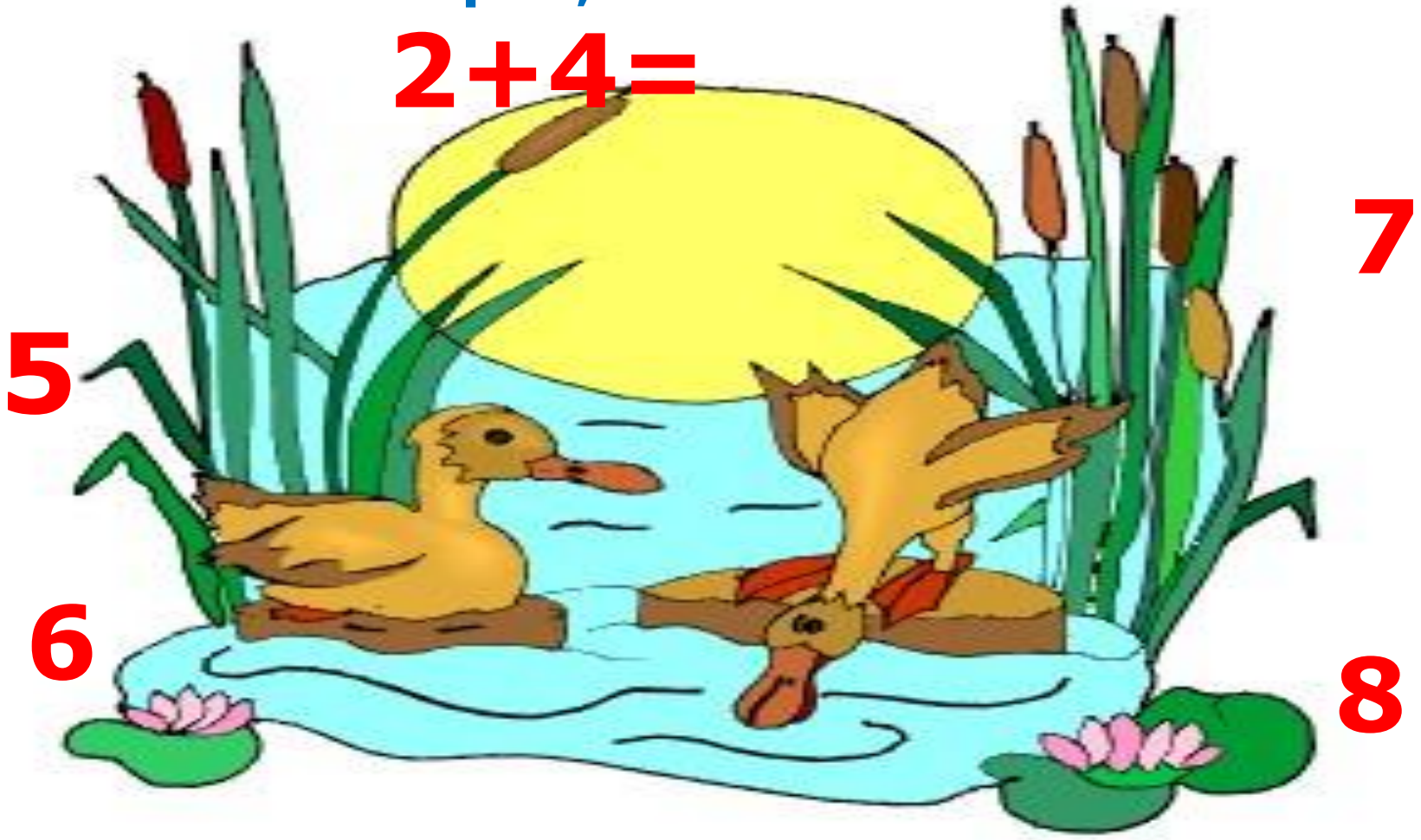

Раз утята – малыши вдруг заплыли в камыши.
У первого малыша было два камыша.
И четыре камыша у второго малыша.
Сосчитайте поскорей, всего сколько камышей?

2+4=

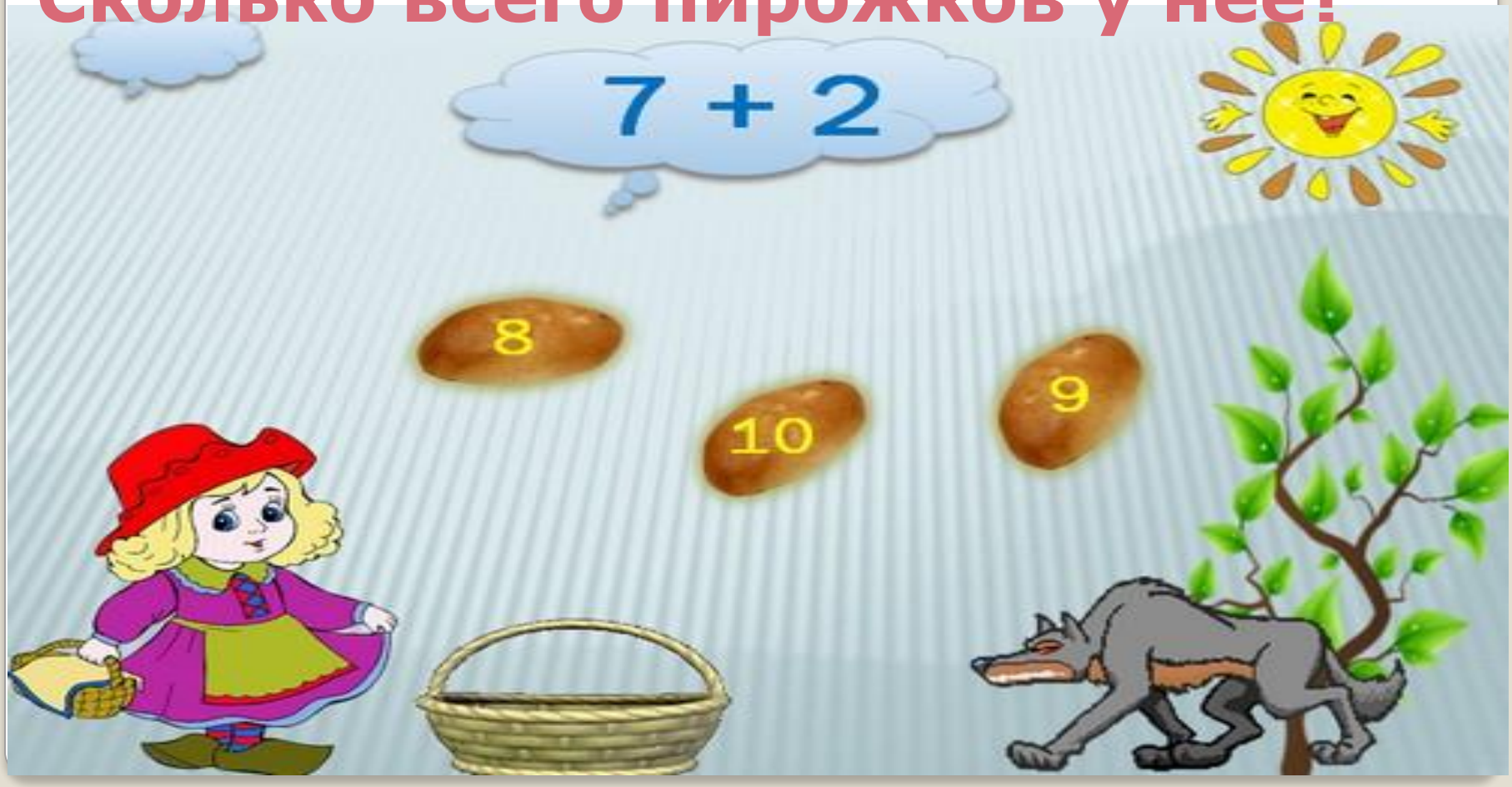

Красная Шапочка к бабушке шла.
Семь пирожков с капустой несла.
Два пирожка с картошкой ещё.
Сколько всего пирожков у неё?

Задача №5

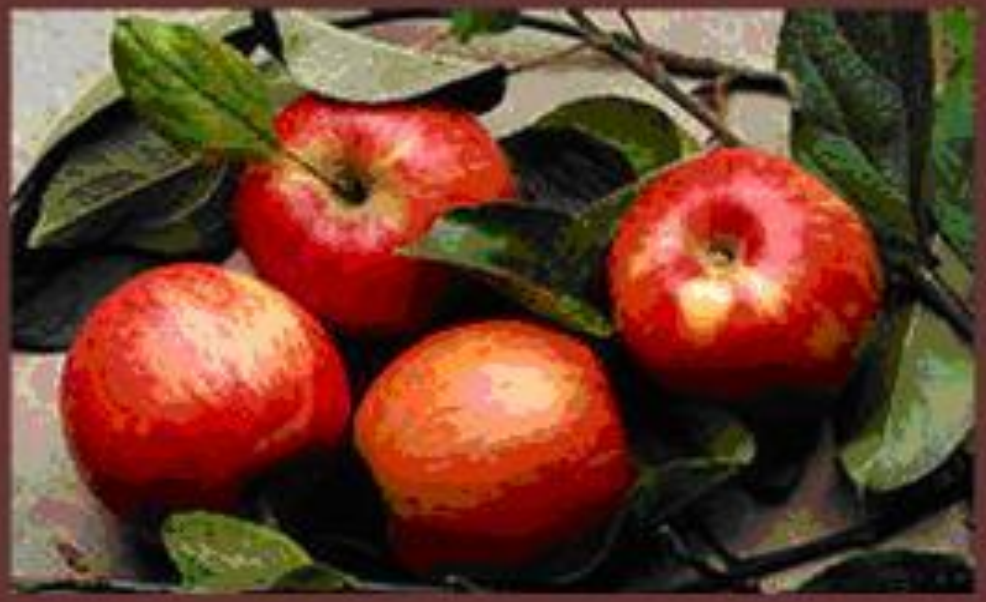

Яблоки в саду поспели.
Мы отведать их успели:
Пять румяных, наливных,
Три с кислинкой.
Сколько их?

5 + 3 = 8 (яблок)

Составить задачу и решить

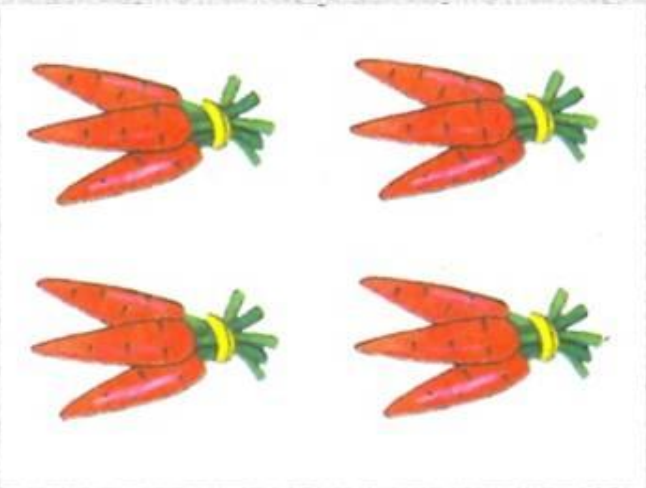

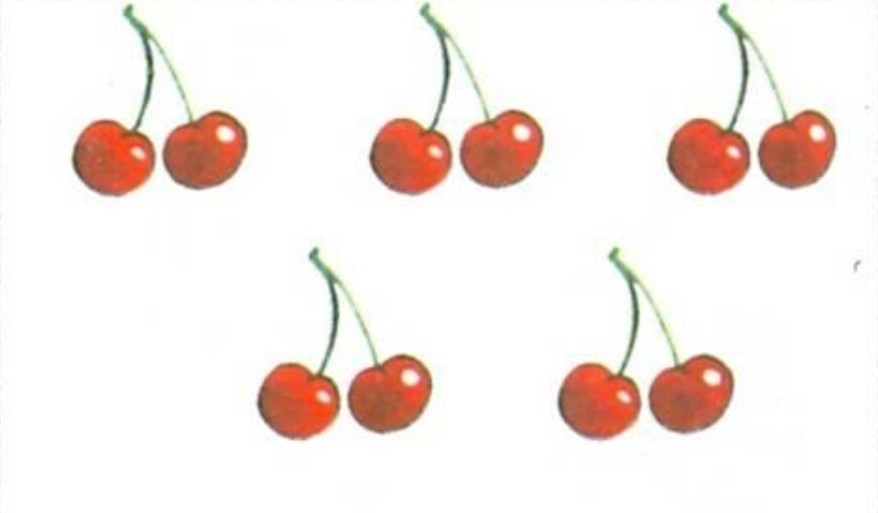

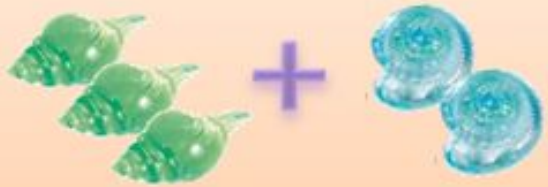

3 + 2 = ☐

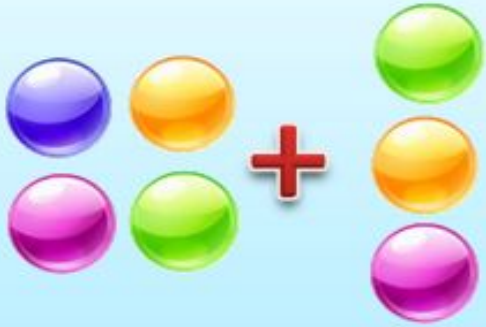

4 + 3 = ☐

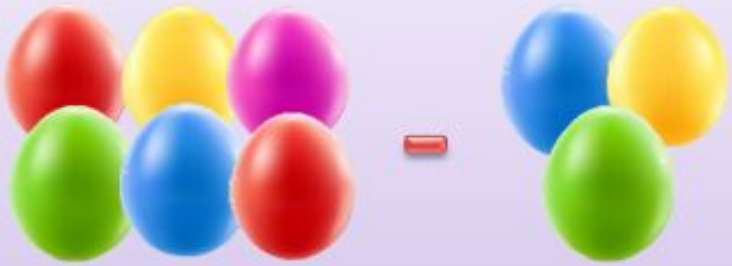

6 - 3 = ☐

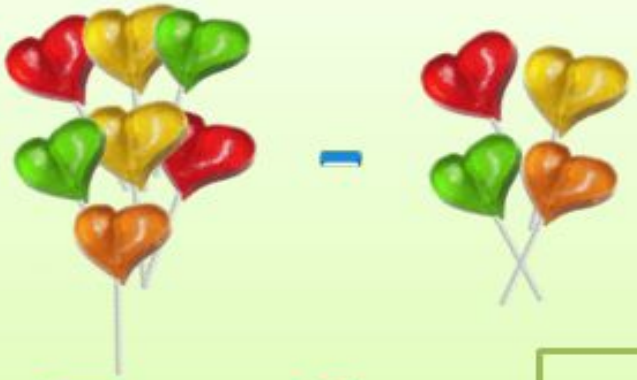

7 - 4 = ☐

Составь и реши задачи

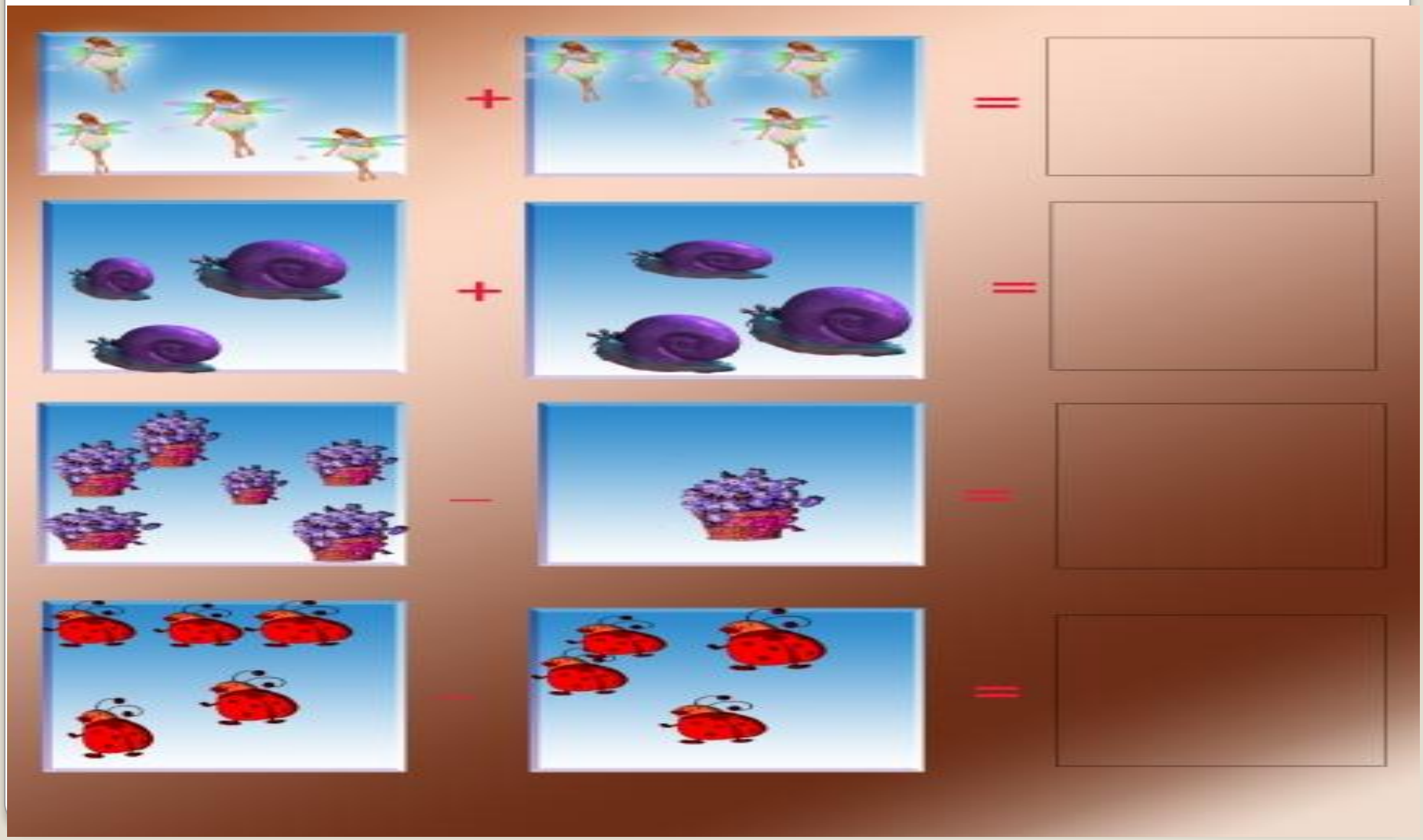

Два кубика было у девочки Маши. Три кубика было у мальчика Саши.

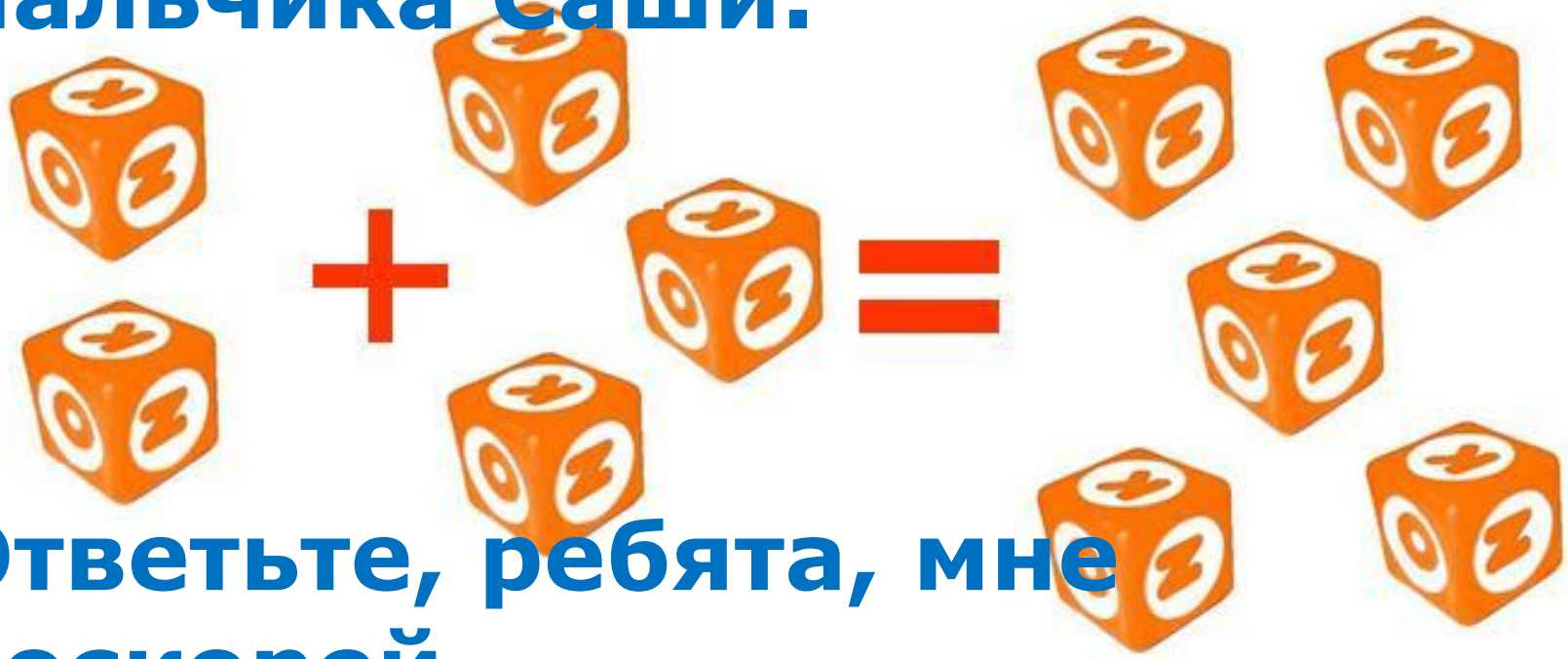

Ответьте, ребята, мне поскорей,
Сколько кубиков было у этих детей?

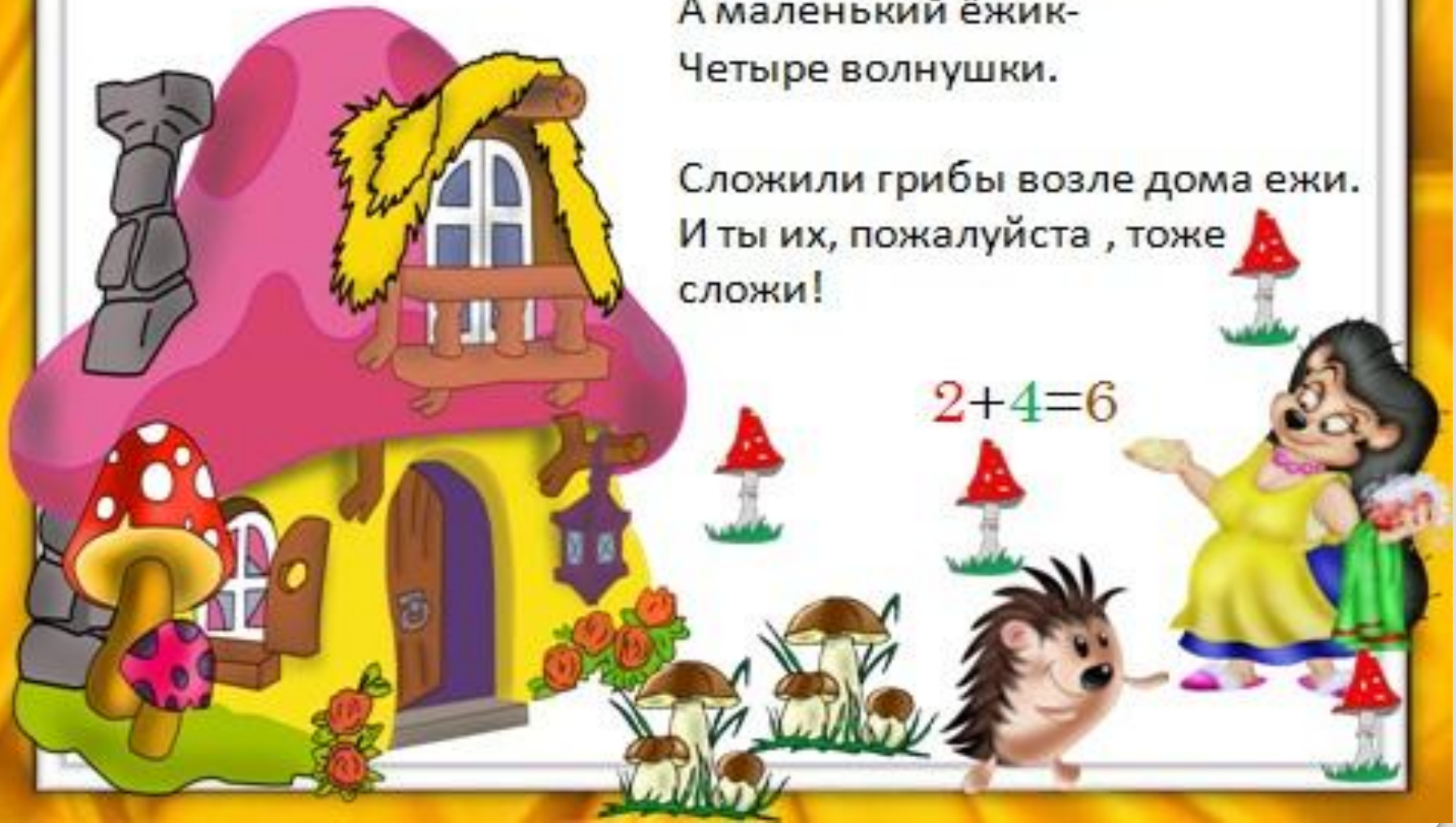

Мама ежиха
Нашла две свинушки,
А маленький ёжик-
Четыре волнушки.

Сложили грибы возле дома ежи.
И ты их, пожалуйста , тоже сложи!

МОЛОДЦЫ!

Спасибо за урок!

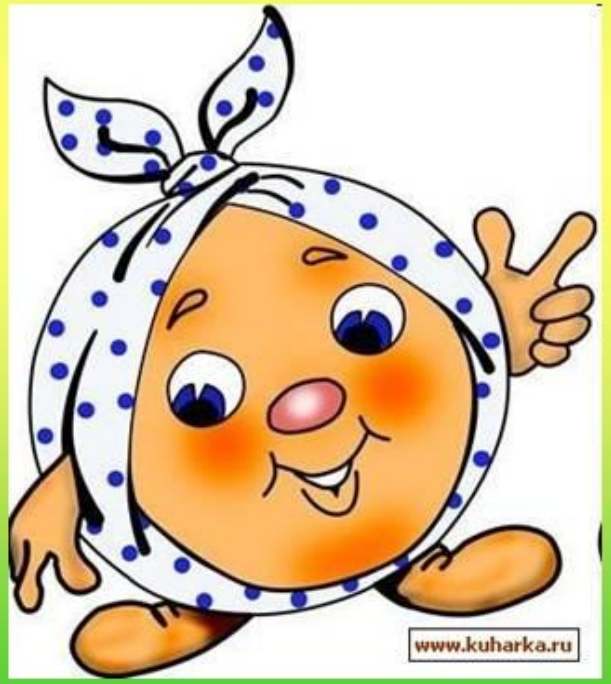