Презентация № 3

«Думай, говори, делай!»

2 *класс*

Учитель начальных классов
МАОУ «Ангарский лицей № 2
им. М.К. Янгеля
Тарасова Ирина Владимировна

Логические задачки

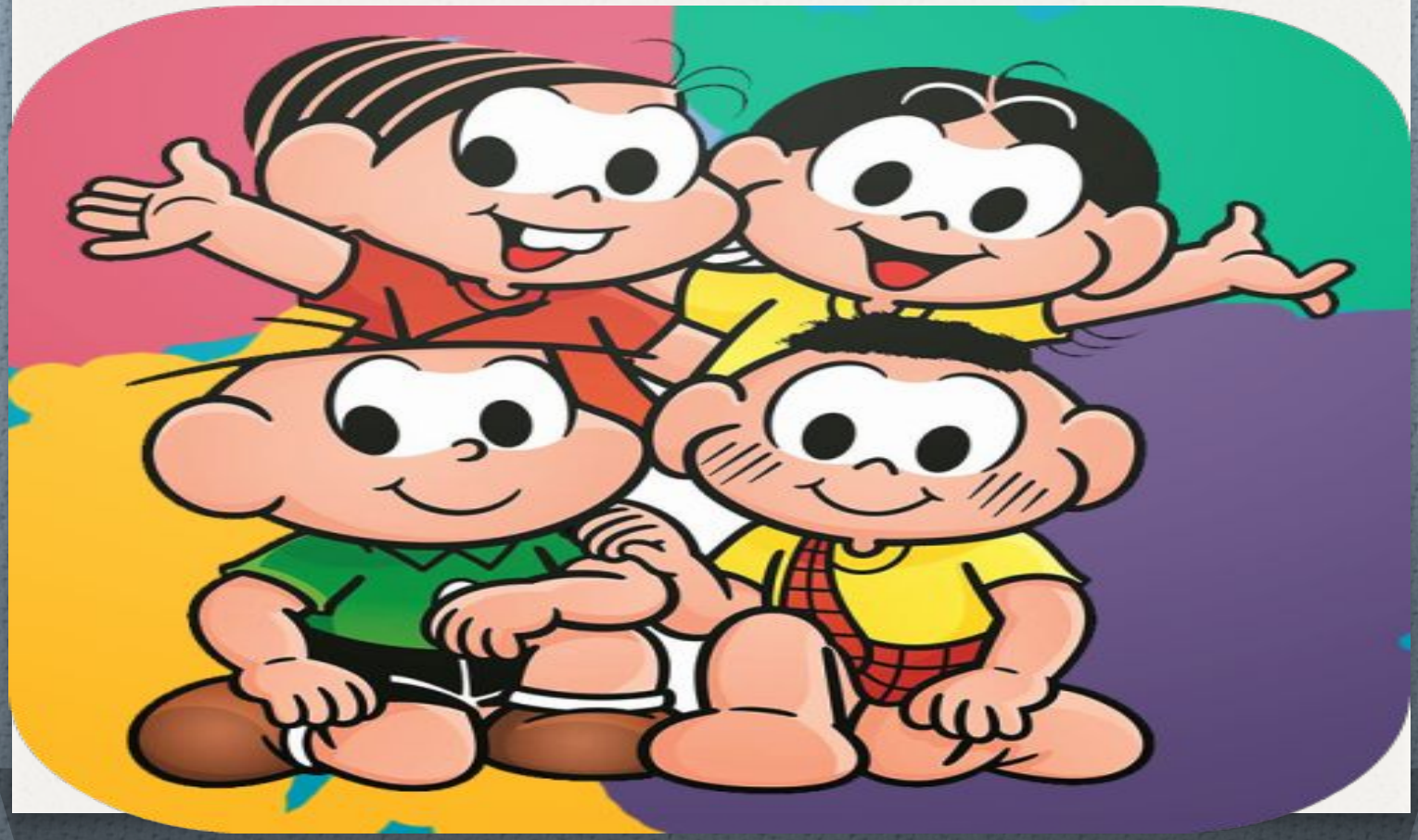

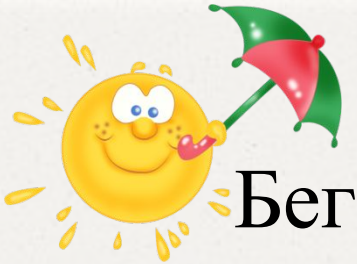

№ 1

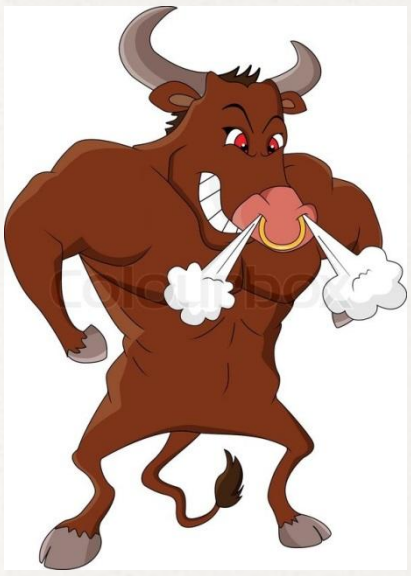

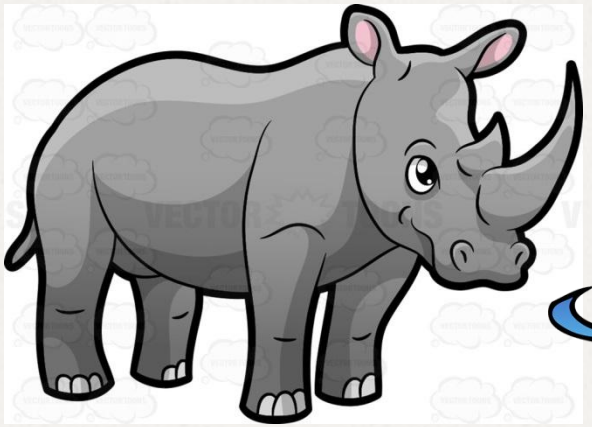

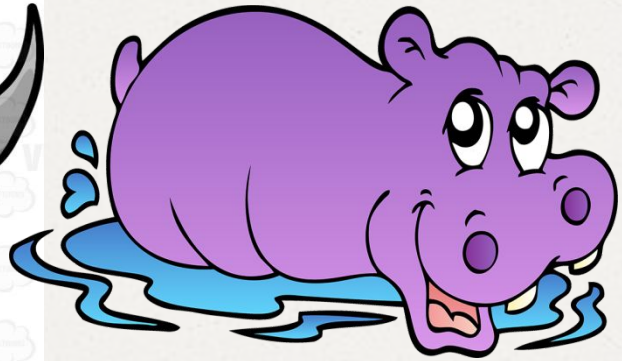

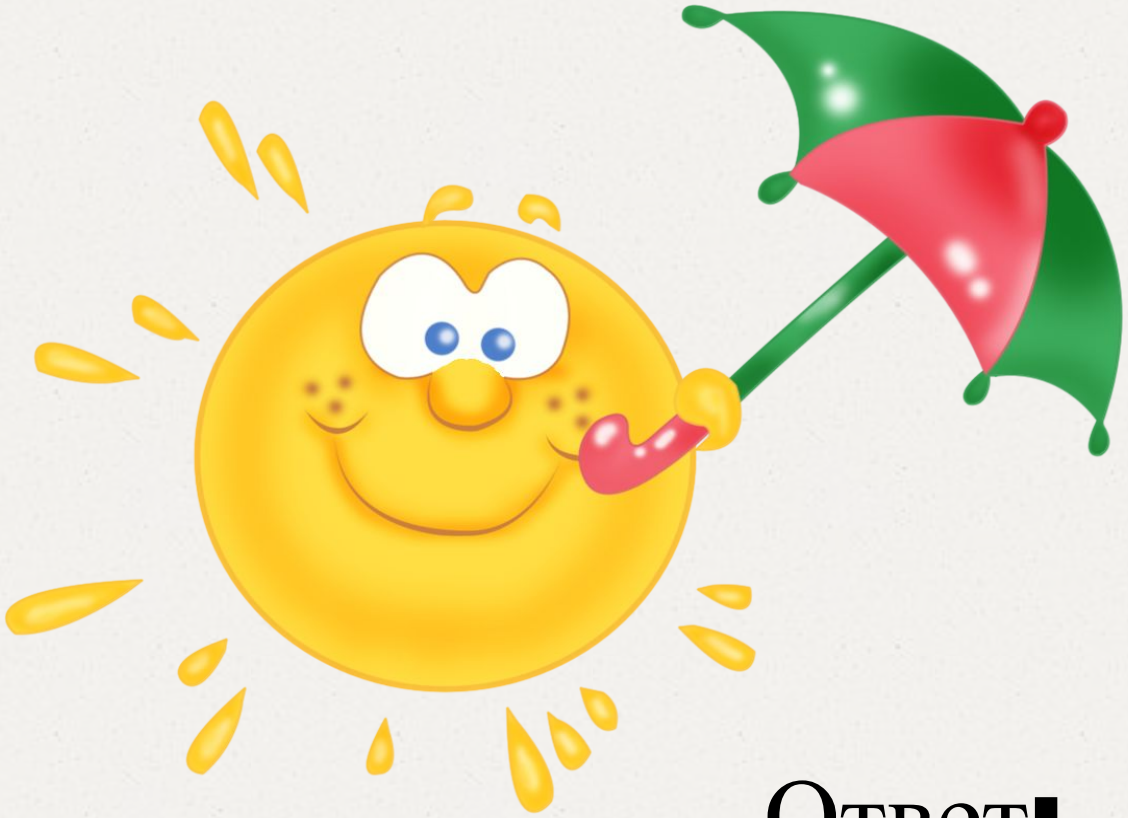

Бегемот тяжелее носорога, а носорог тяжелее быка.

Кто из этих друзей самый лёгкий?

Ответ: Бык

№ 2

В школьном буфете Наташа, Яна и Алёна покупали пирожные – бисквитное с вареньем, бисквитное с кремом и трубочку с кремом. Кто что купил, если каждая девочка съела по одному пирожному, Яна и Алёна любят пирожные с кремом, а Наташа и Алёна купили себе по бисквитному пирожному?

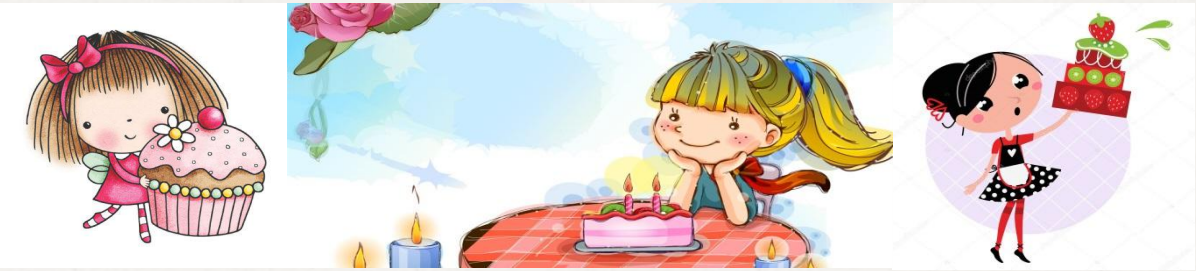

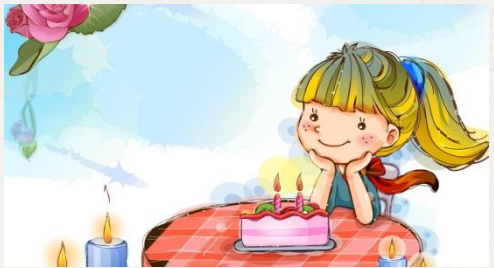

Ответ: Алена – бисквитное с кремом,

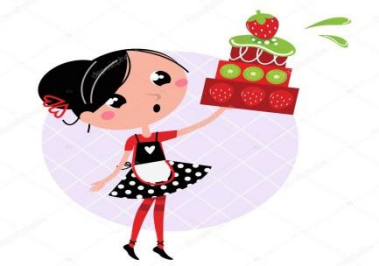

Яна – трубочку с крем

Наташа - бисквитное с вареньем.

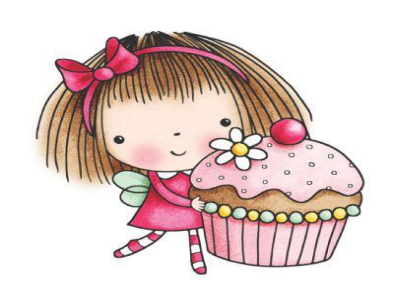

№ 3

У паука **4** пары ног**,** а у козлёнка **2** пары ног**.**

На сколько ног меньше у козлёнка**,** чем у паука**?**

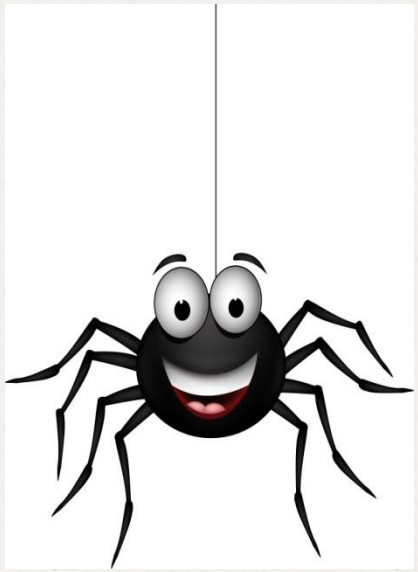

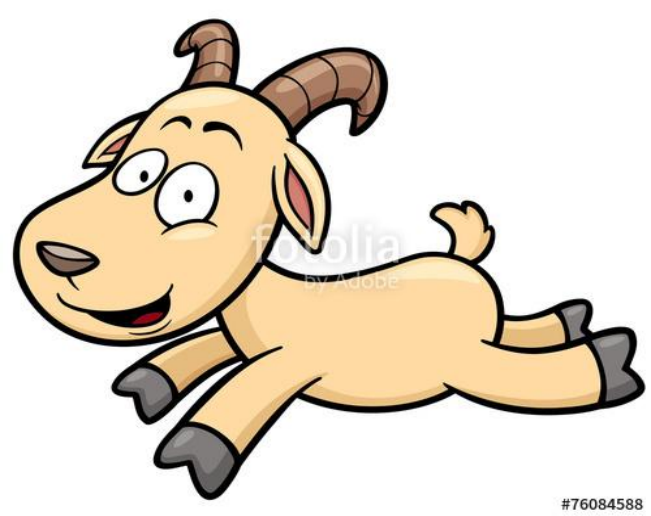

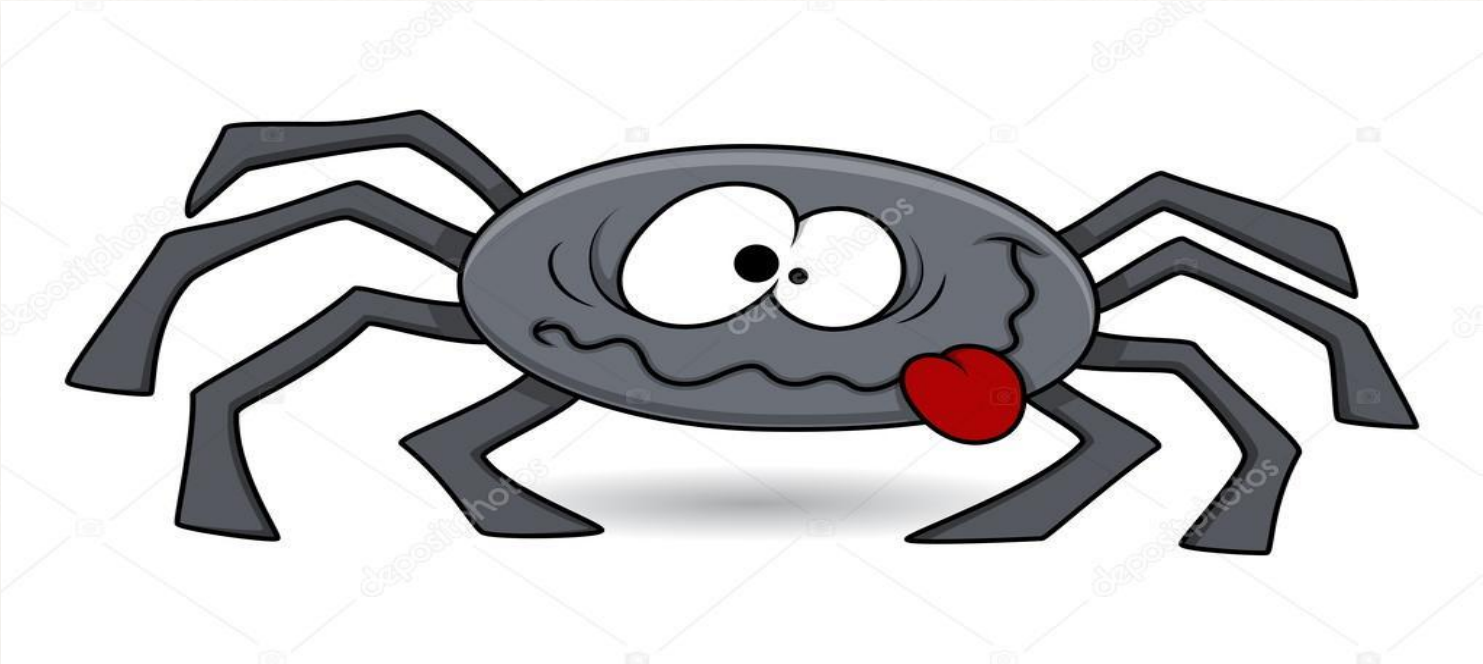

Ответ: на 4 ноги

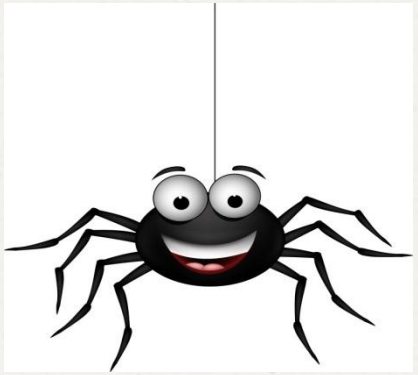

№ 4

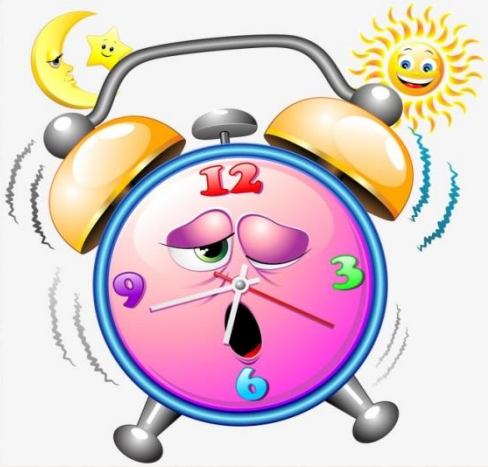

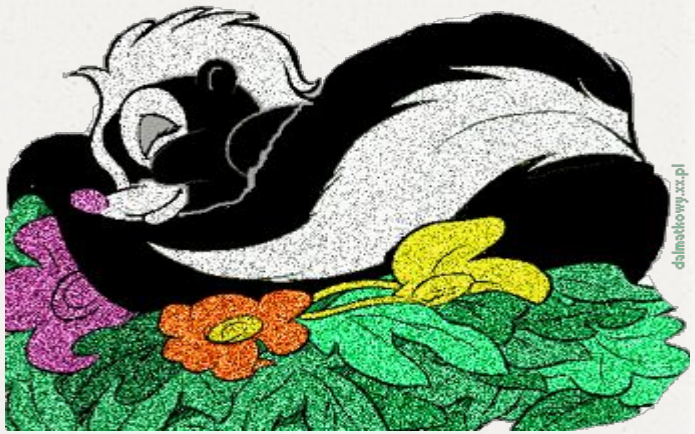

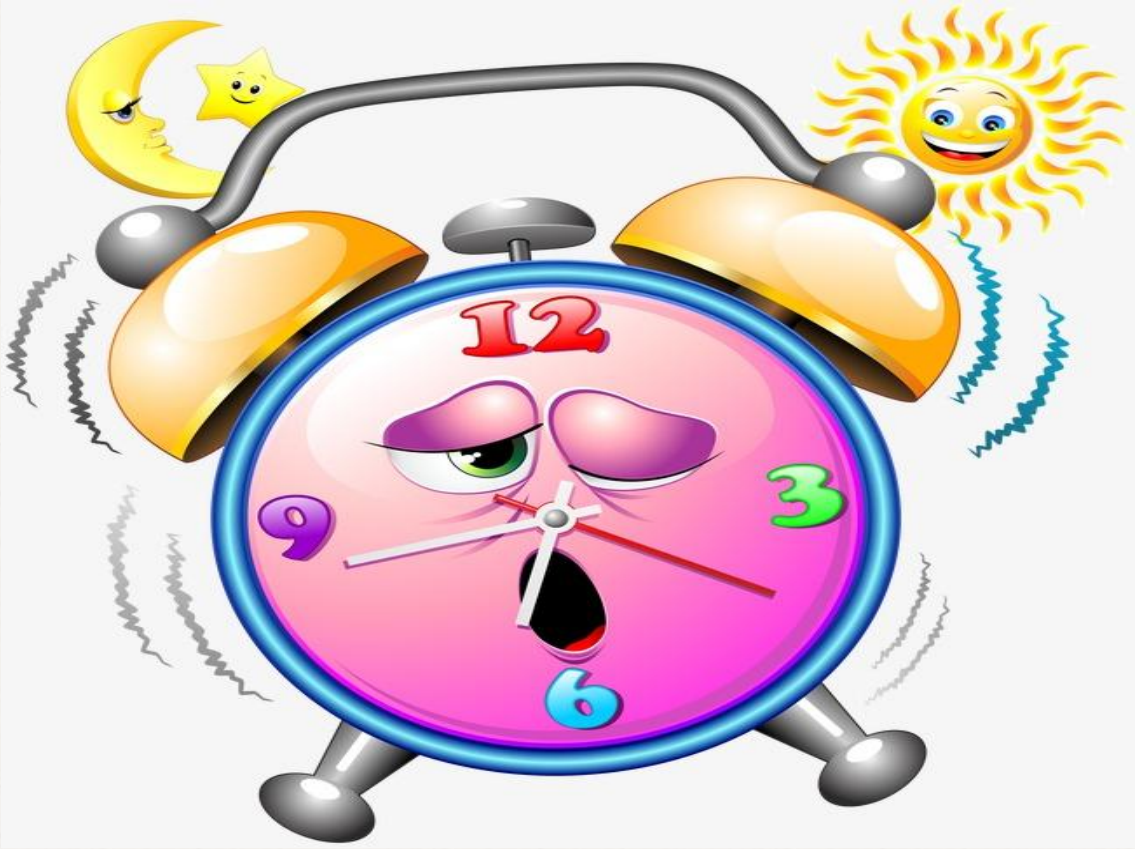

Барсук лёг спать в субботу вечером в **22** часа**,** а проснулся в понедельник утром в **11** часов**.** Сколько времени спал этот засоня**?**

Ответ: **37** часов

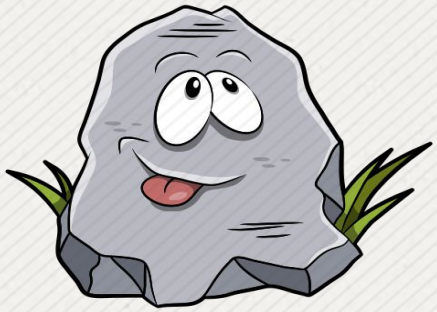

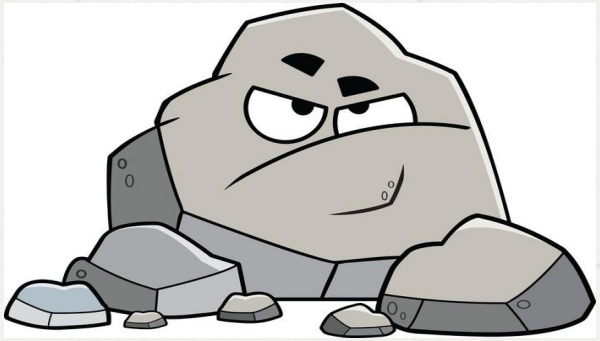

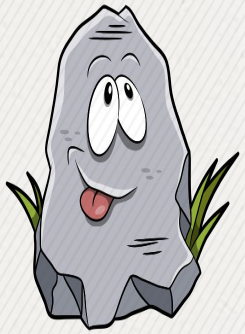

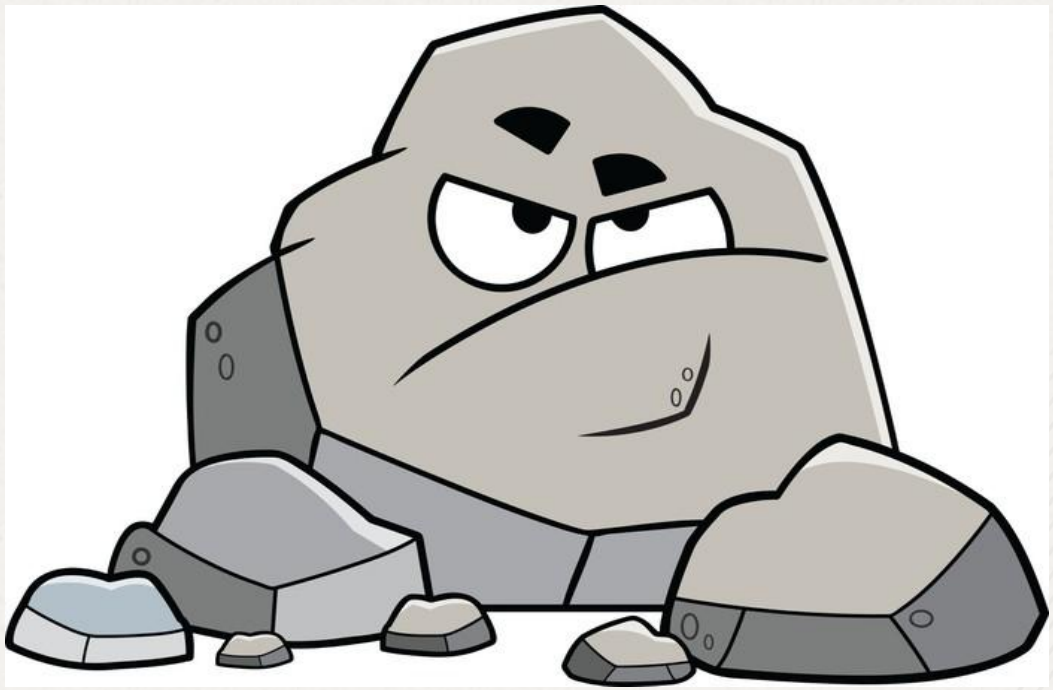

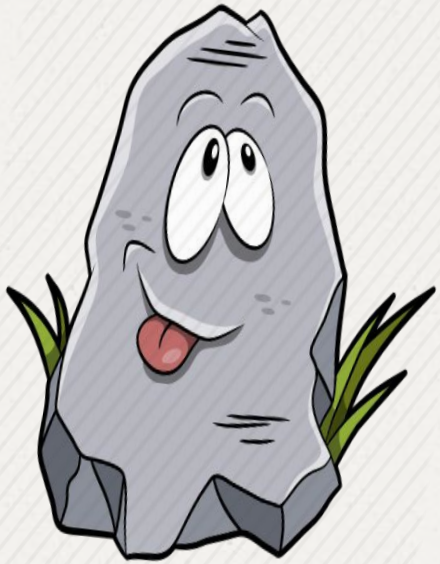

№ **4**

В одном ряду **8** камешков на расстоянии **2** см один от другого**.** В другом ряду **15** камешков на расстоянии **1** см один от другого**.** Какой ряд длиннее**?**

Ответ: ряды равны.

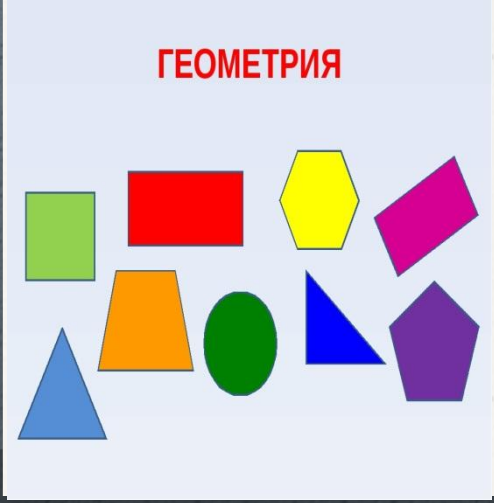

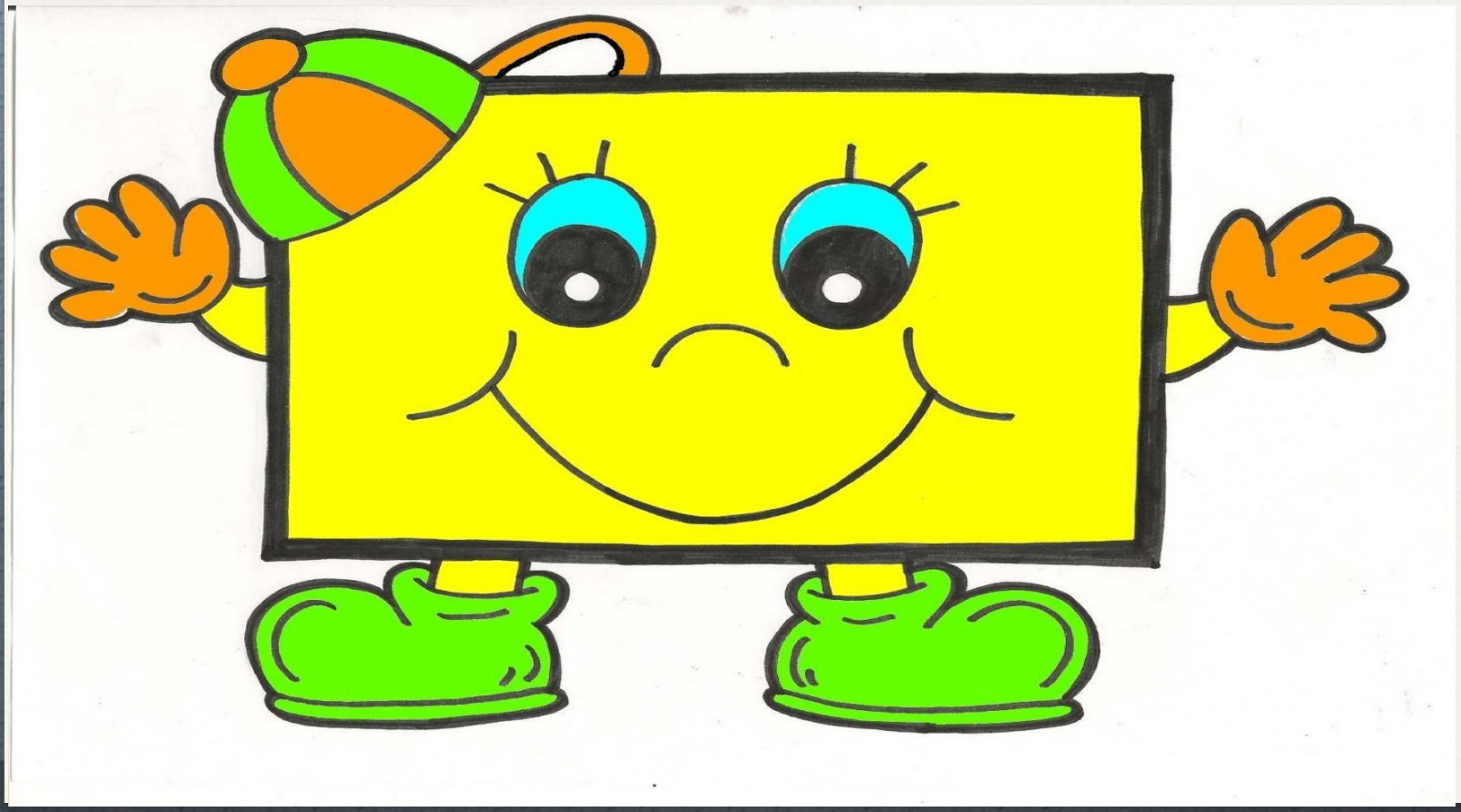

№ **5**

Прямоугольник**,** стороны которого **8** и **5** см**,** разделили на одинаковые полосы шириной **1** см**.** Из этих полосок составили ленту**.** Найдите его длину**.**

Ответ: **40** см

Молодцы ребята!

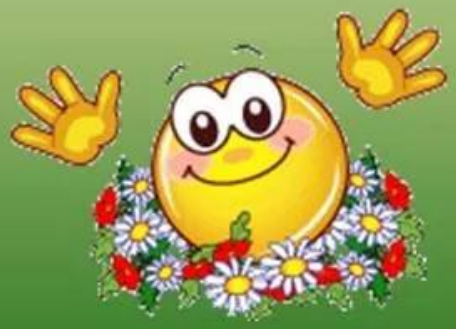