Прозвенел, друзья, звонок
Начинается урок

математика

3 5 7 1 4 8 9 2 6

Л Г А К О М М И Р

1 2 3 4 5 6 7 8 9

К И Л О Г Р А М М

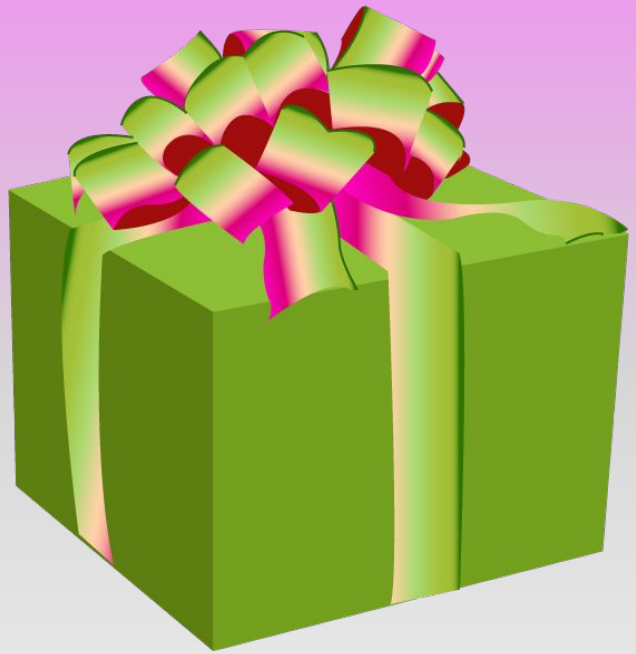

?

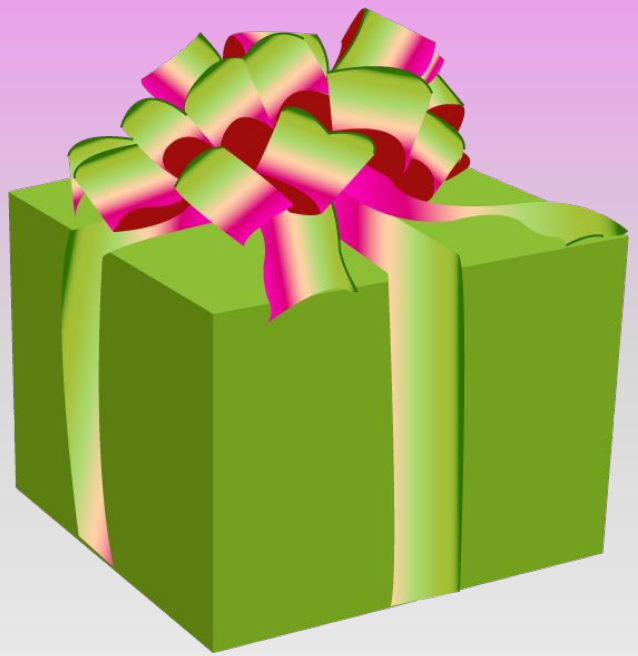

?

ВЕСЫ

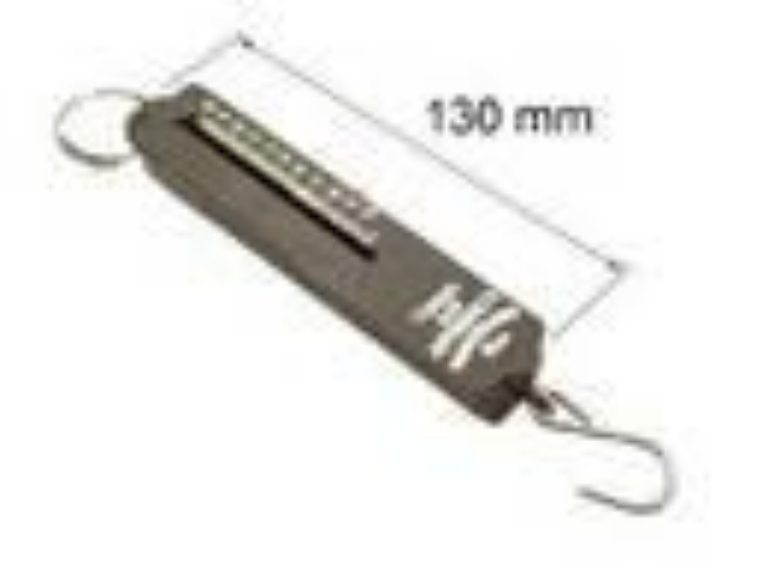

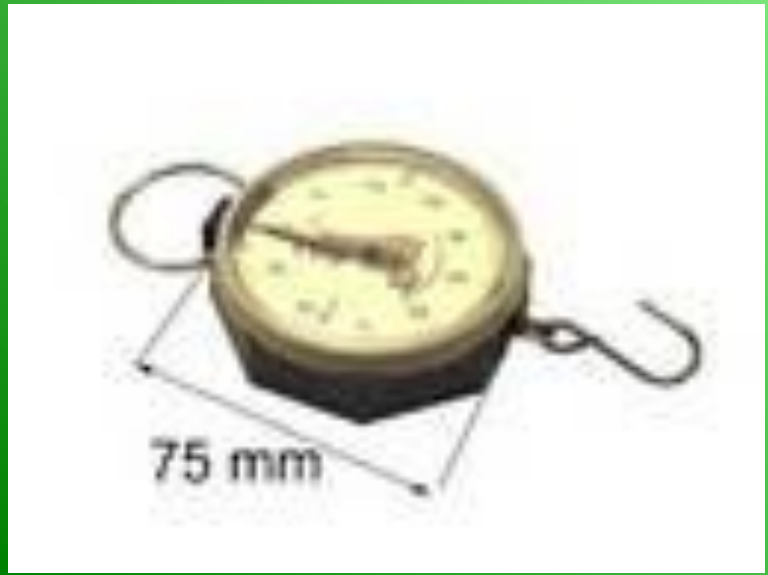

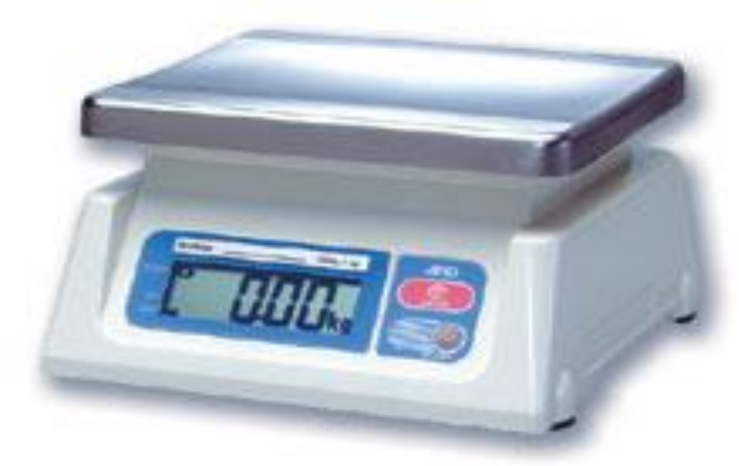

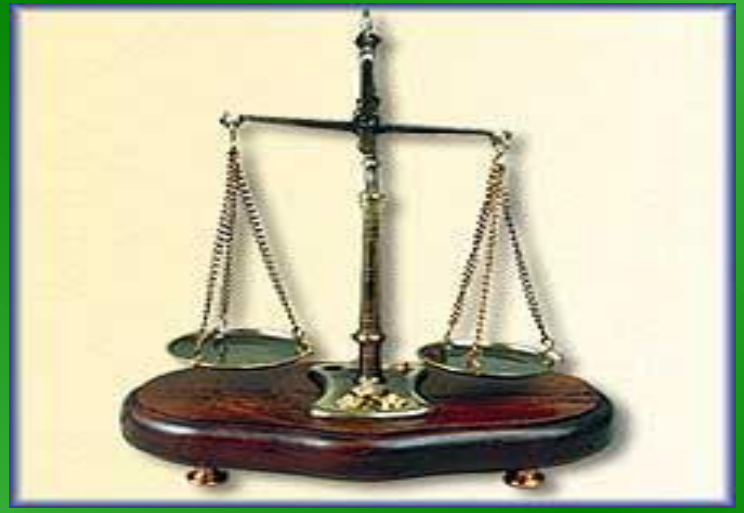

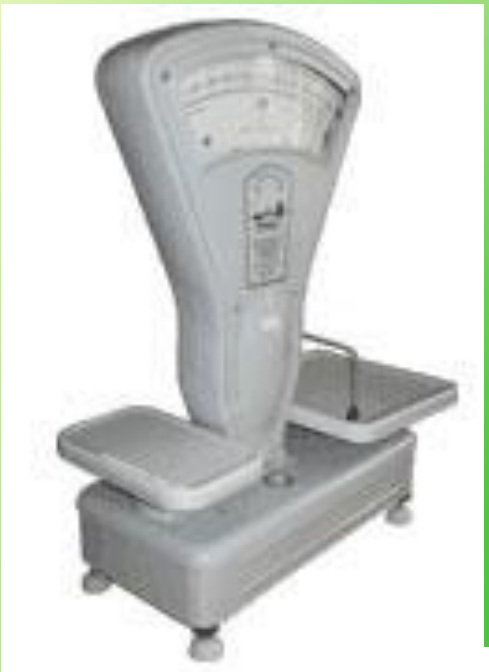

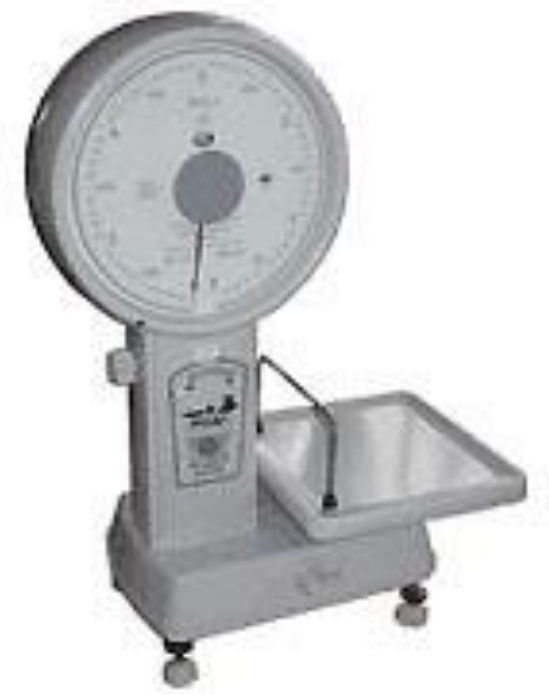

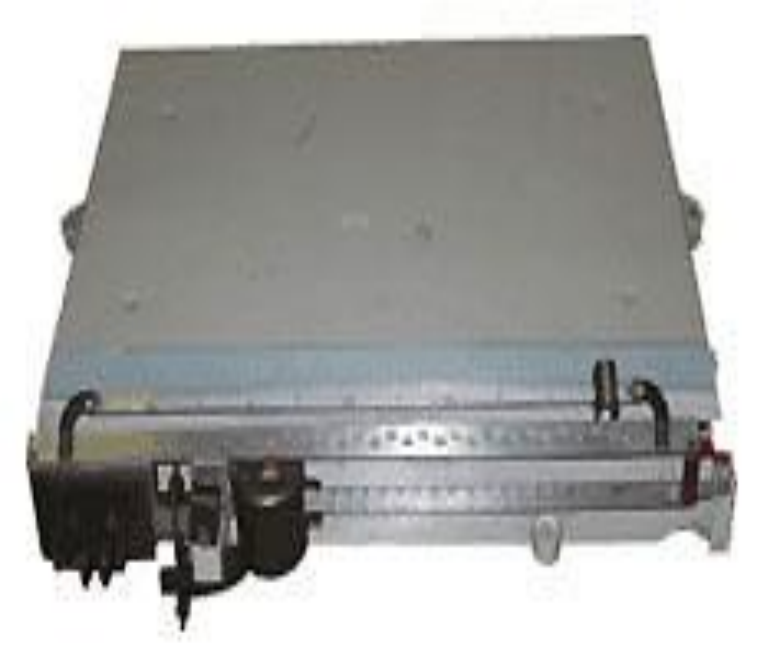

- **легче**

- **тяжелее**

- ***МАССА***

Масса

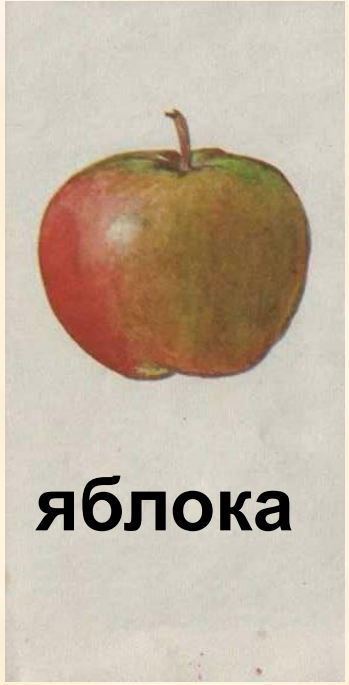

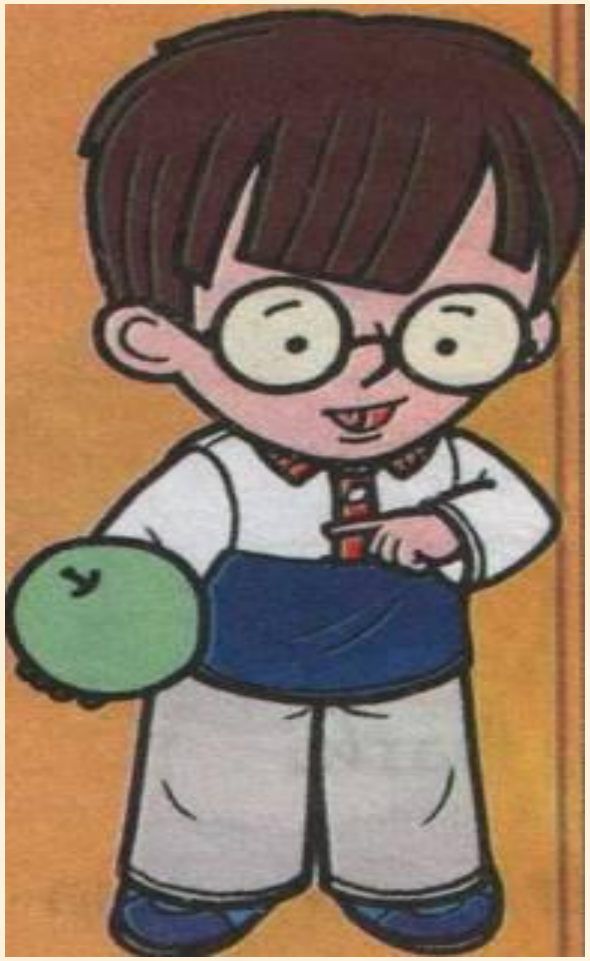

Масса

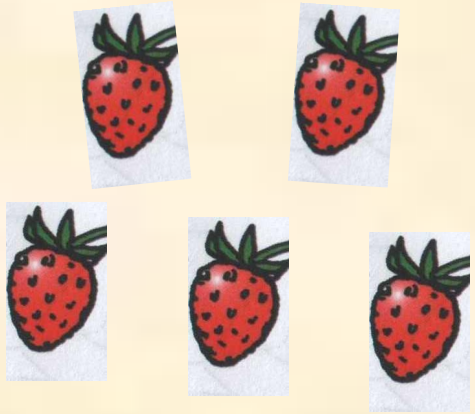

5 клубник

МАССА

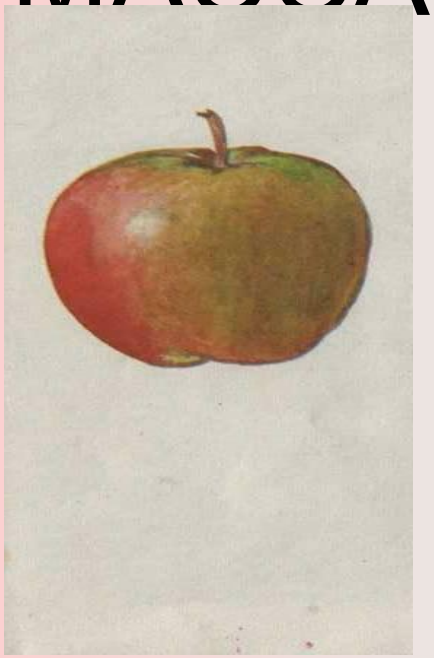

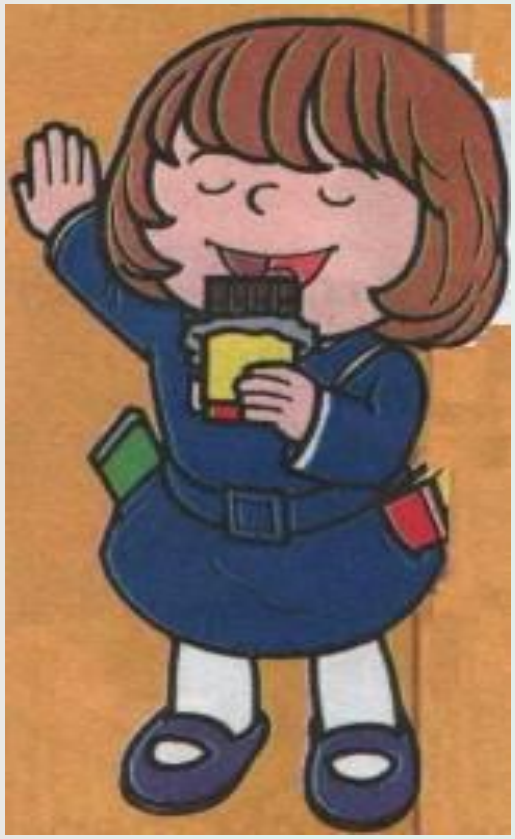

МАССА

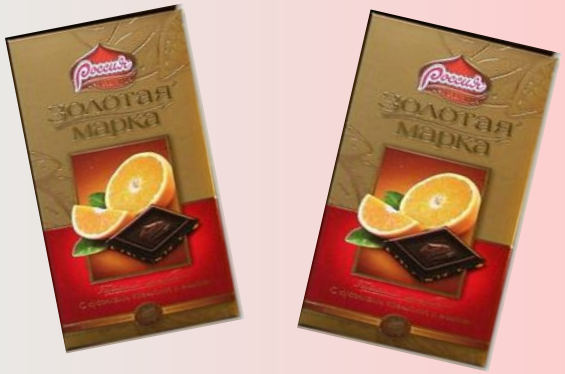

2 шоколадки

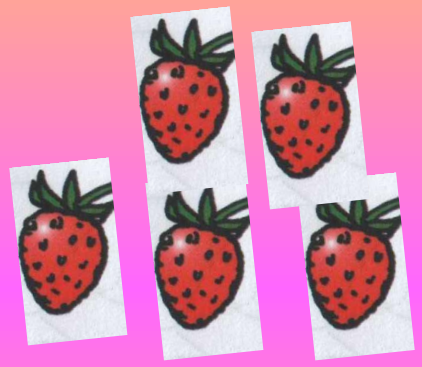

5

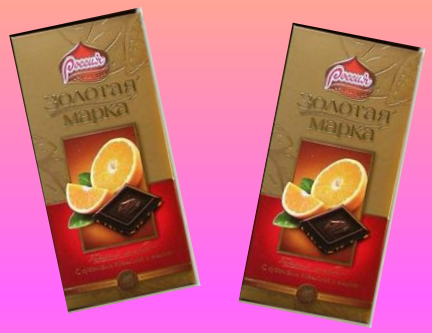

кл.= **2** ш.?

Но 5>2.

Мерки должны быть одинаковы!

КИЛОГРАММ КГ

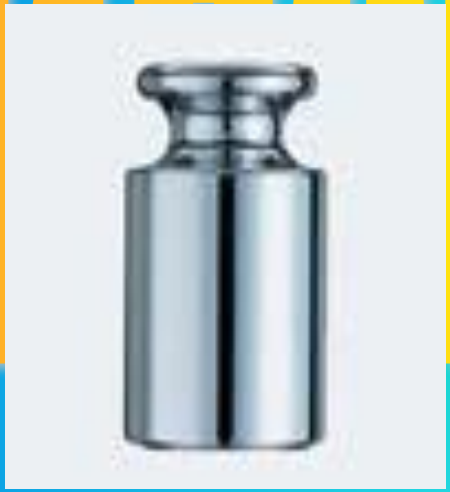

2 кг 5кг 10 кг 1кг

Эталон килограмма

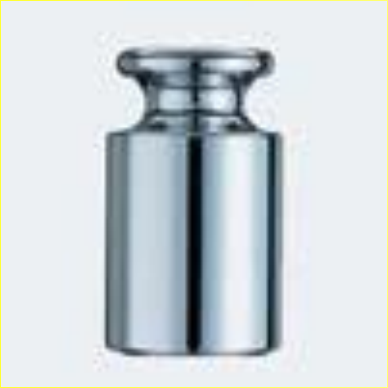

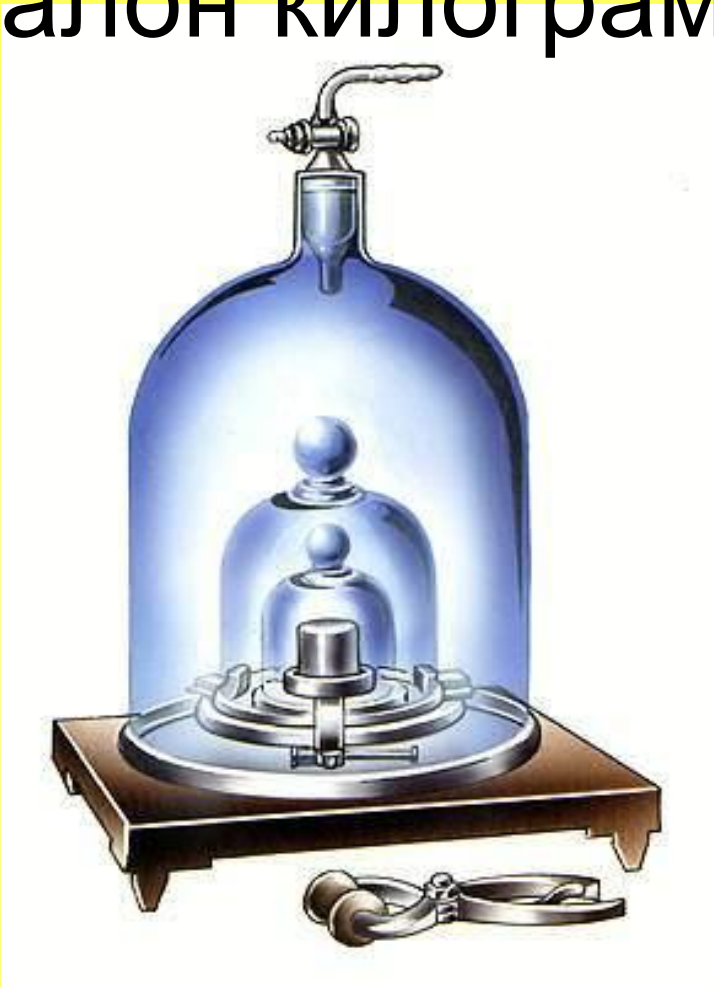

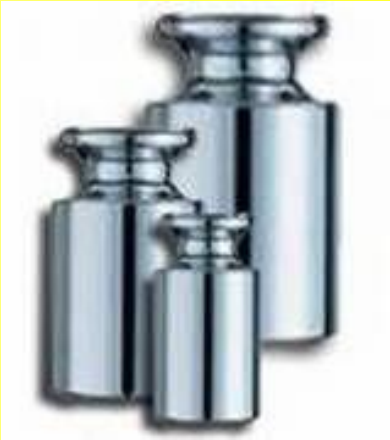

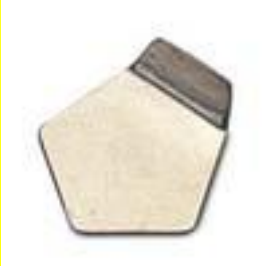

- Сплав никеля и латуни
- *Музей эталонов в Париже*

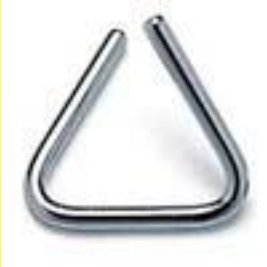

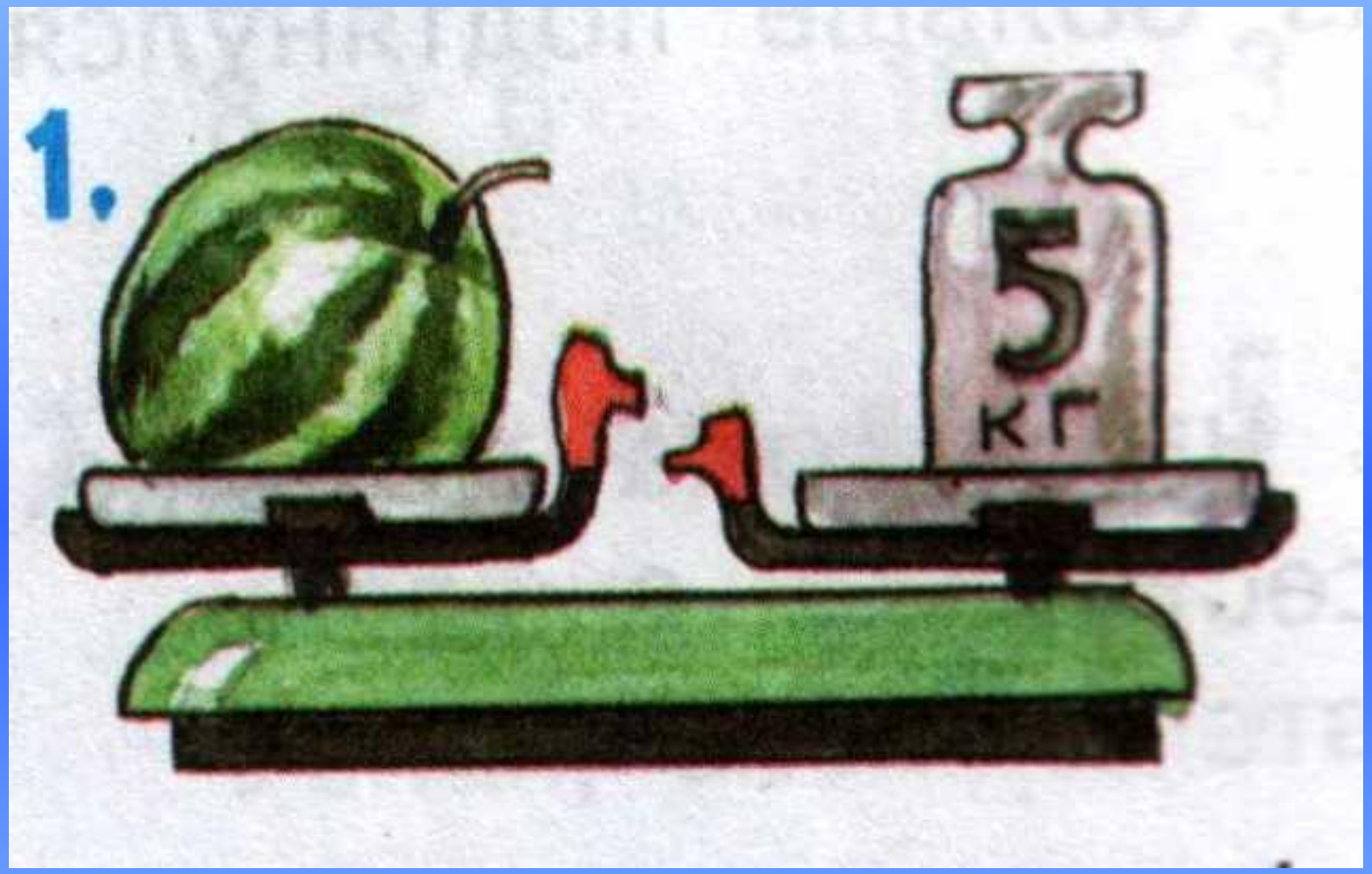

Что легче: арбуз или гиря?

МАССА -

это

ВЕЛИЧИНА

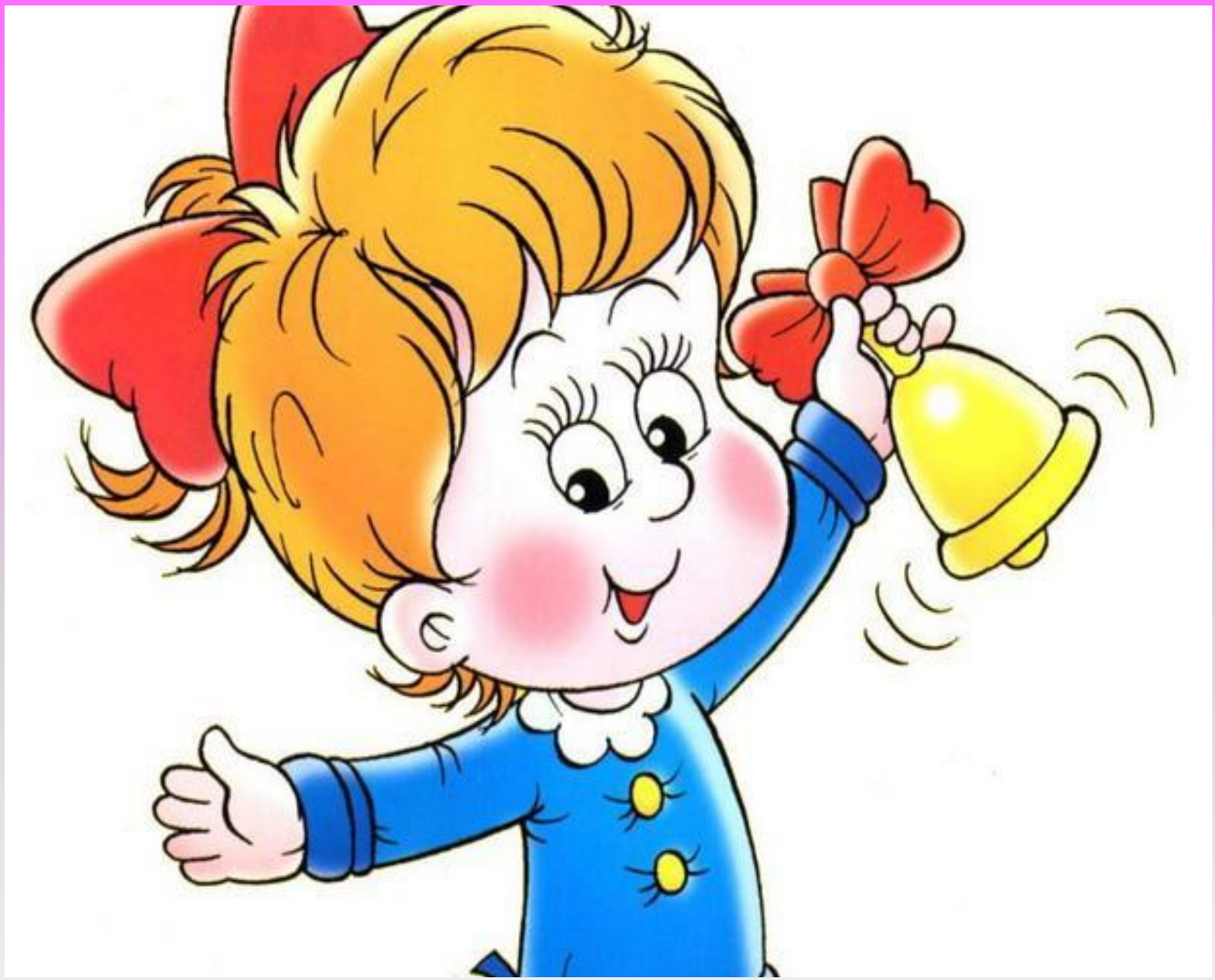

Спасибо за урок!

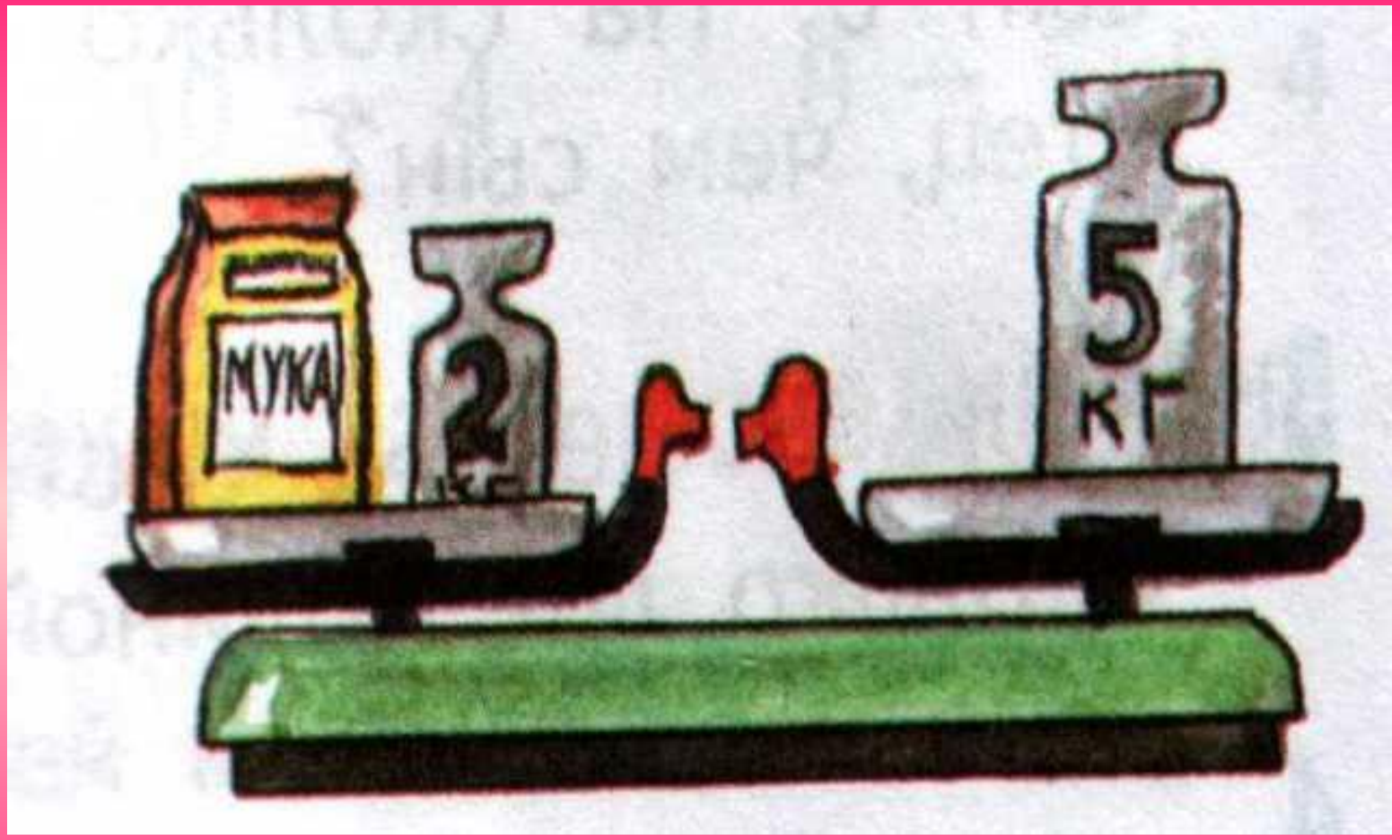

Узнай массу пакета с мукой.

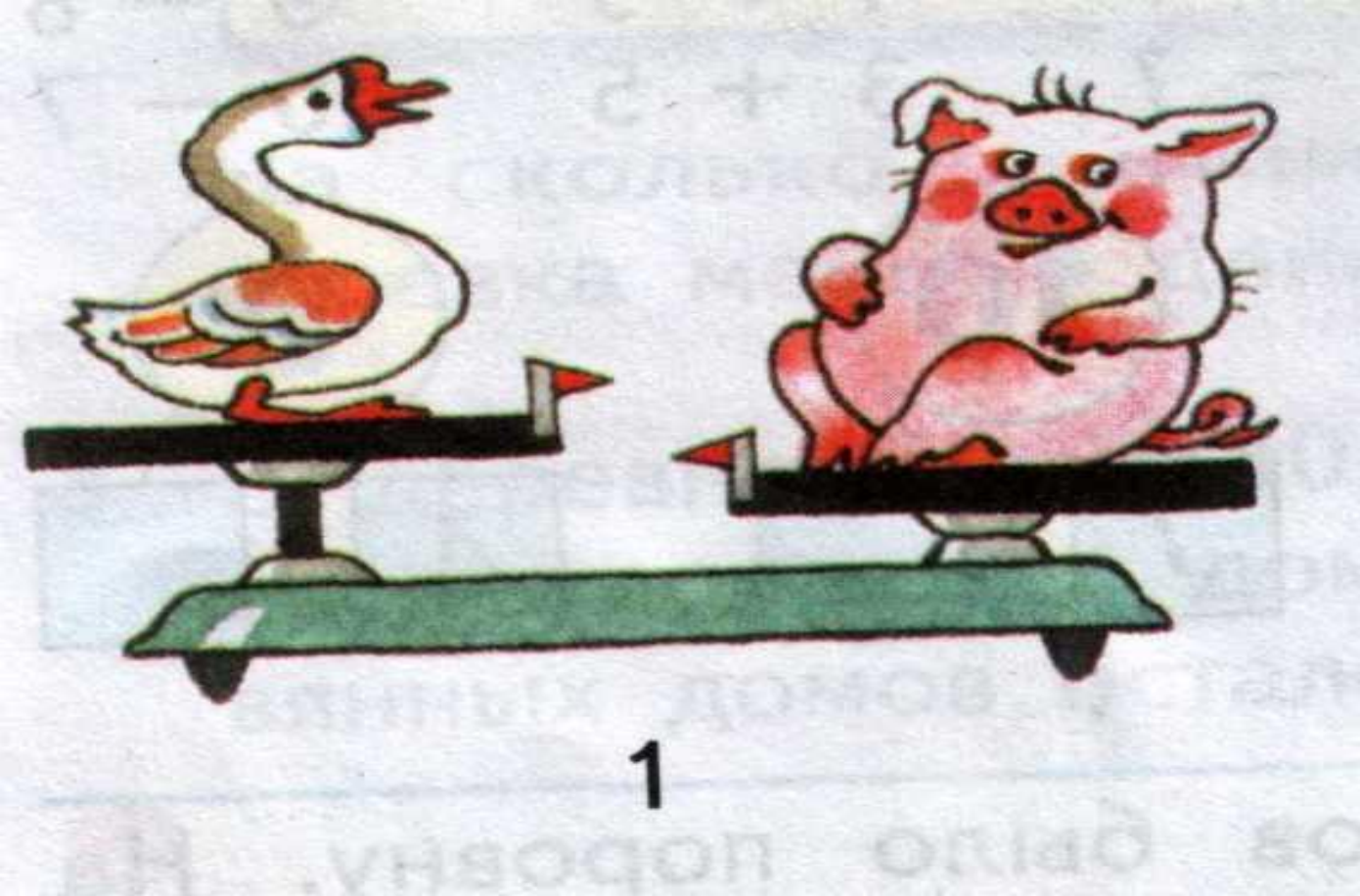

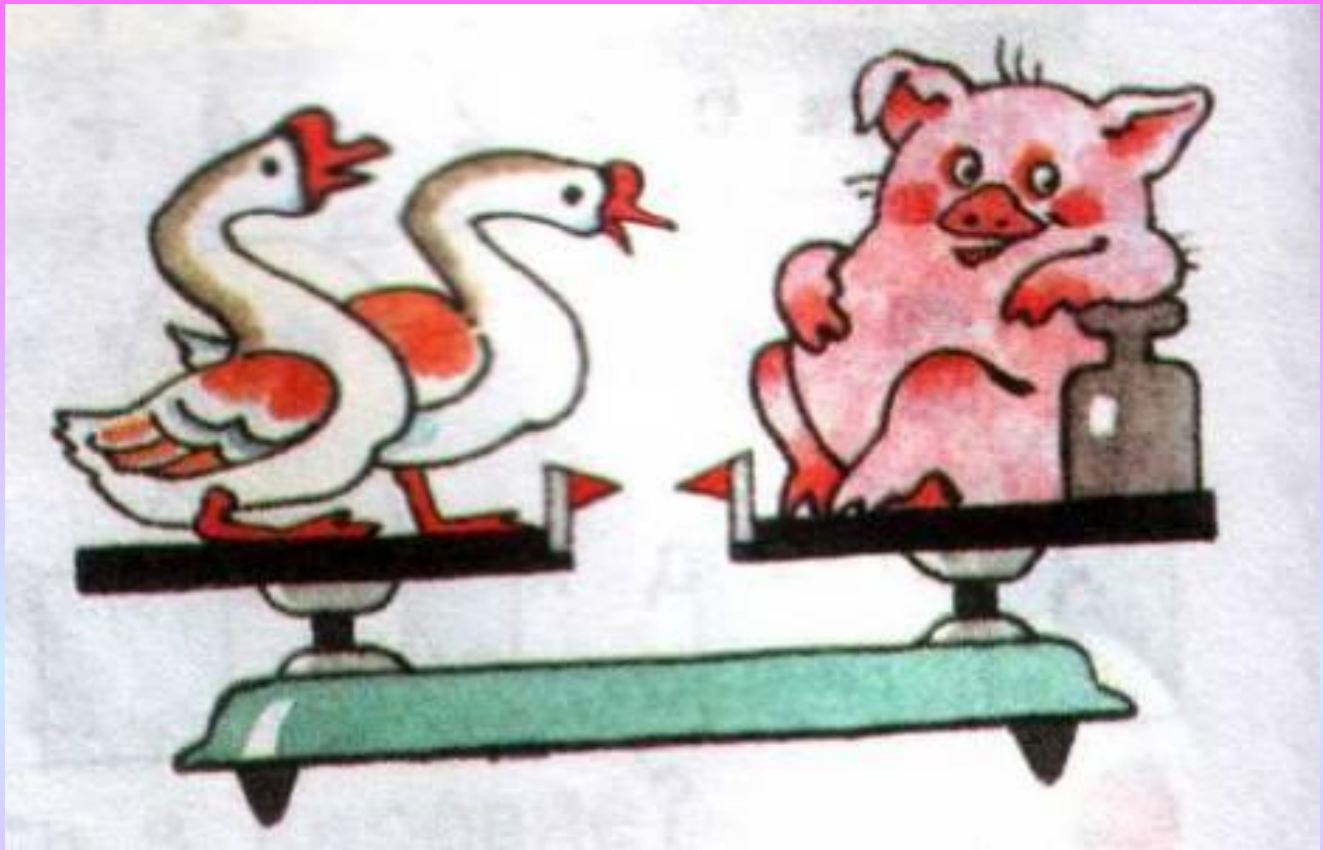

Как уравновесить весы, если масса поросёнка на 2 кг больше массы гуся?

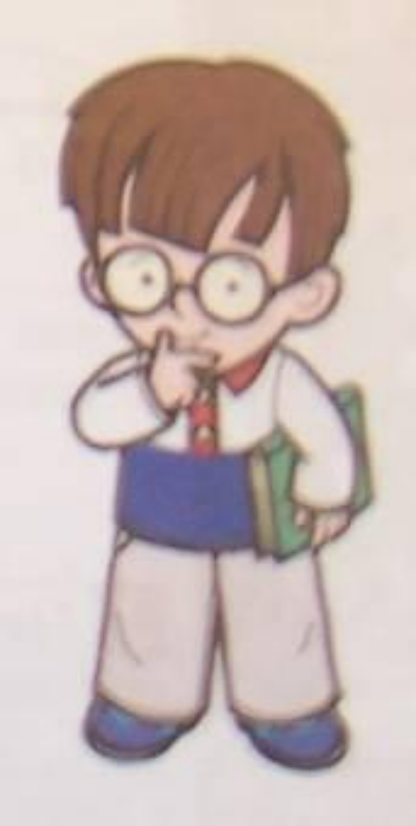

Какая гиря привела весы в равновесие, если масса одного гуся 3 кг, а поросёнка 5 кг?

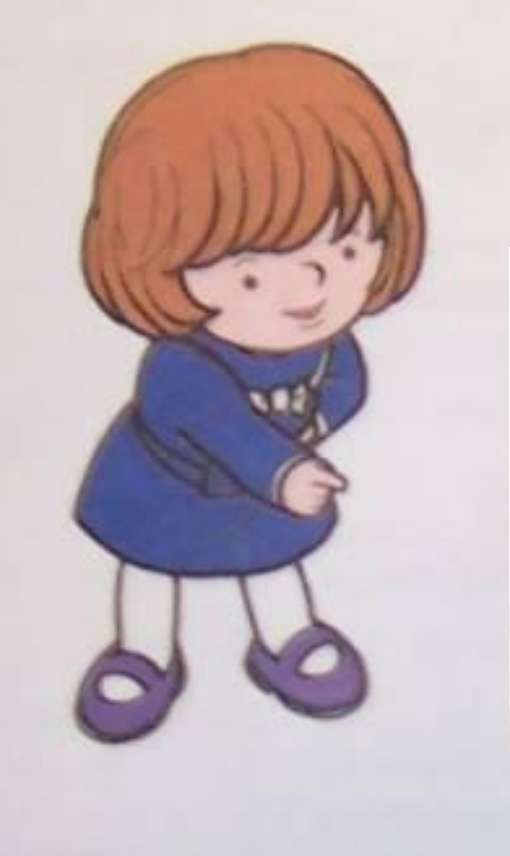

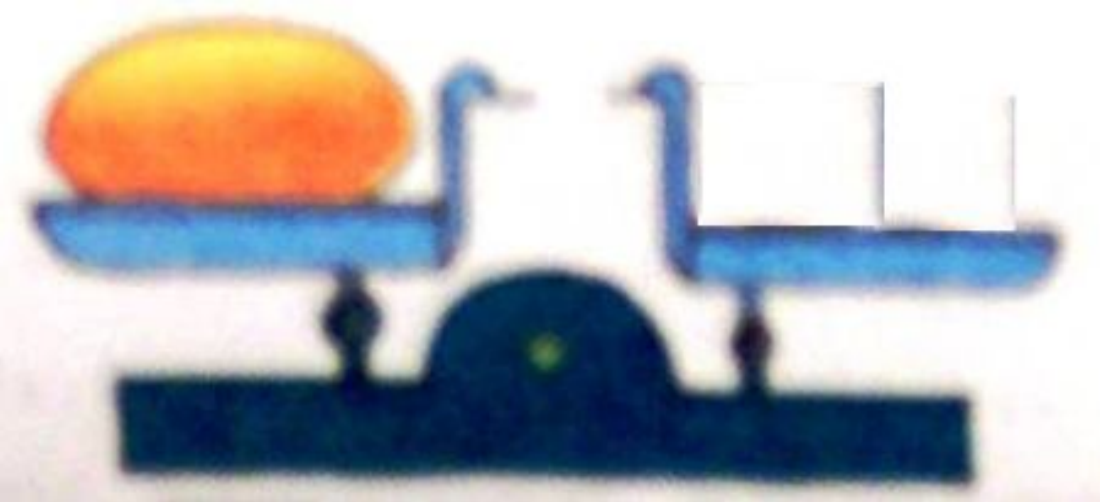

Петя сказал, что масса дыни 4 кг. Как Кате проверить это утверждение с помощью весов и набора из трёх гирь:

1 кг, 2 кг, 3кг?