Длина ломаной линии.

Подготовила:
Леденькова А.А.

Цели урока:

1) Учить находить длину ломаной линии;
2) Развивать логическое мышление, память, внимание, воображение;
3) Воспитывать трудолюбие, самостоятельность.

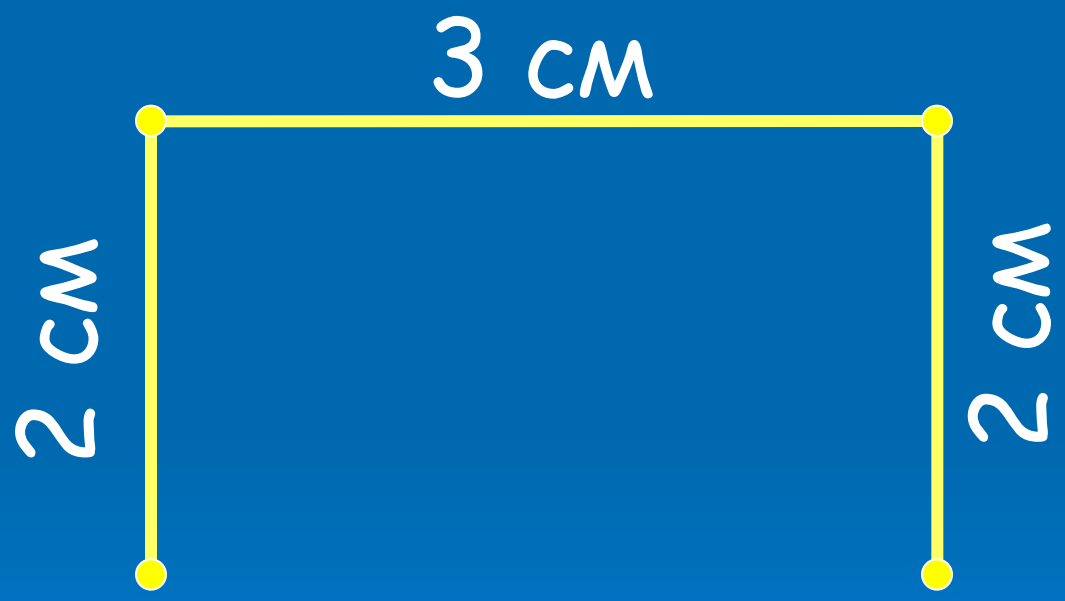
3 см
2 см
2 см

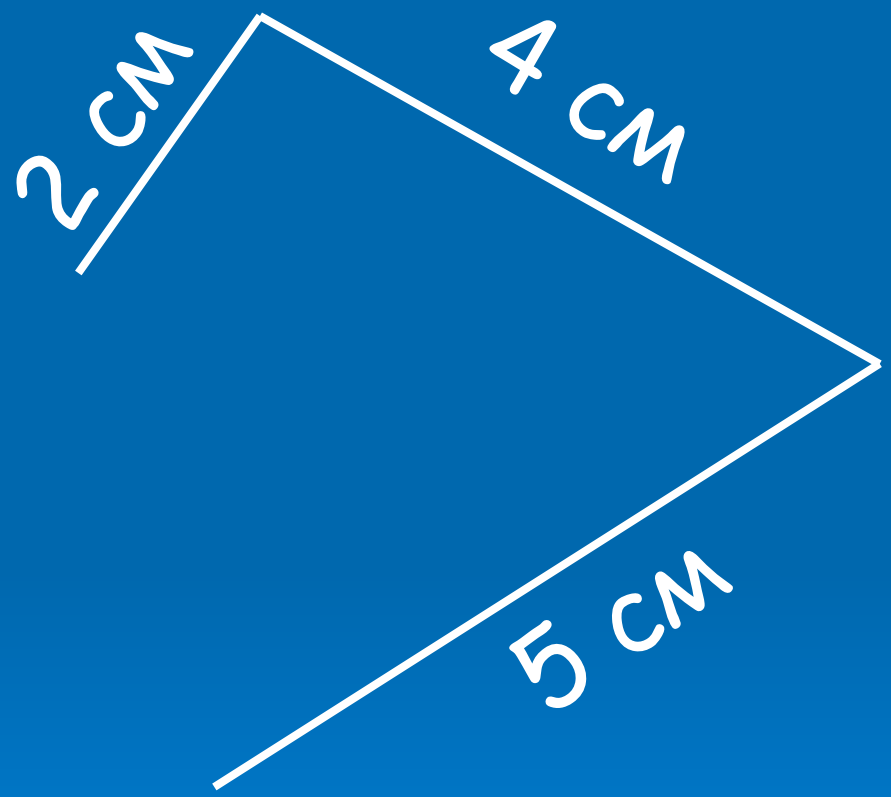
2 см
4 см
5 см

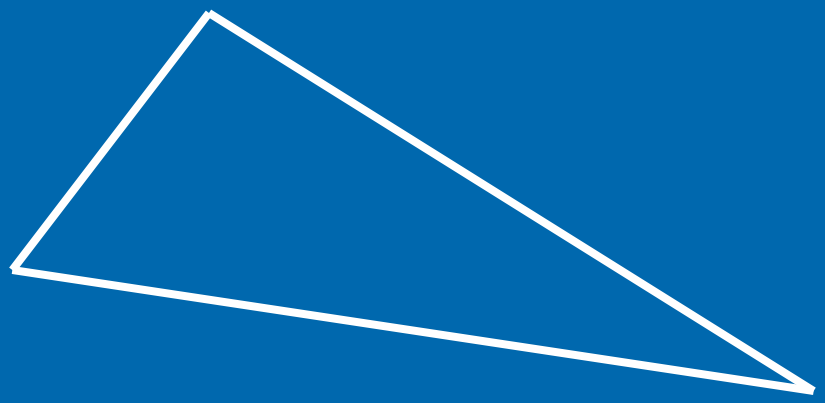

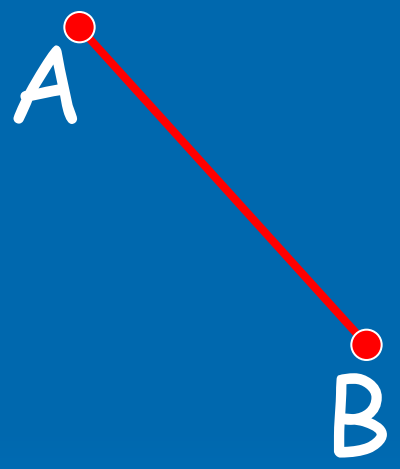
A
B

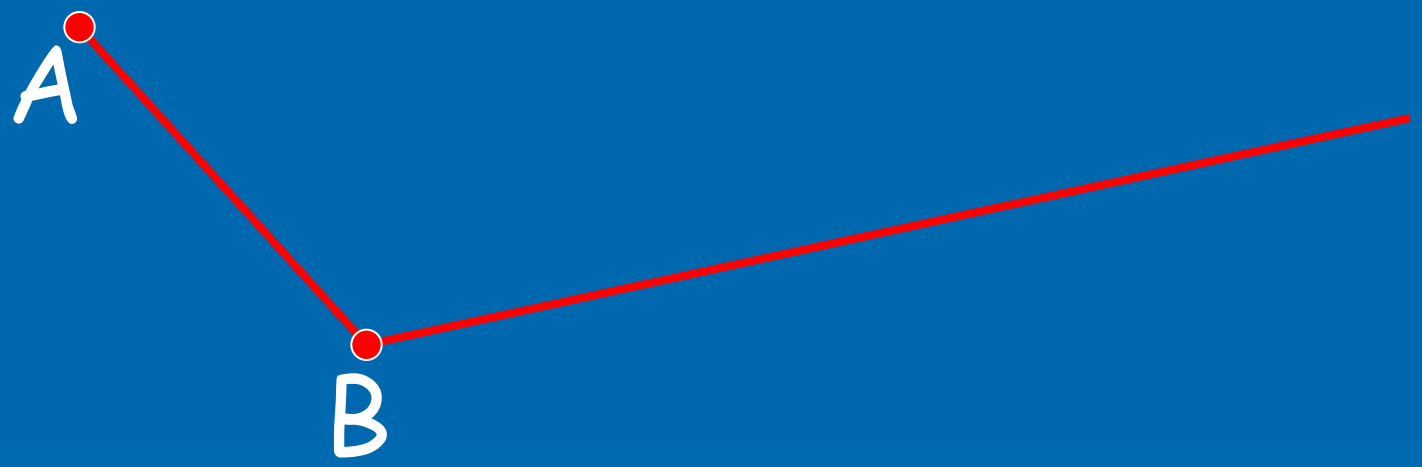
A
B

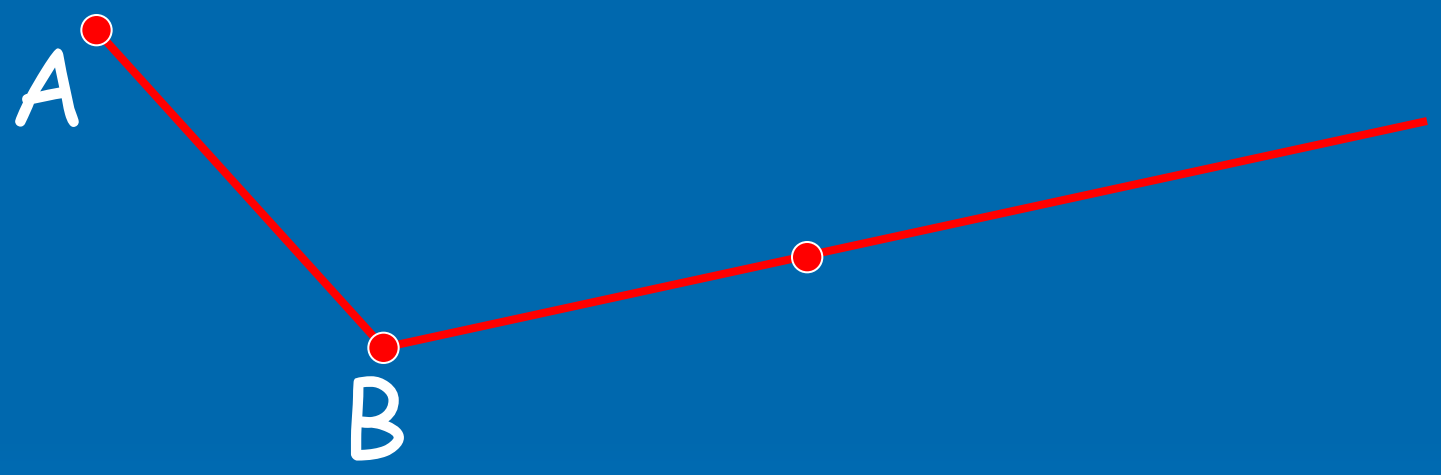
A
B

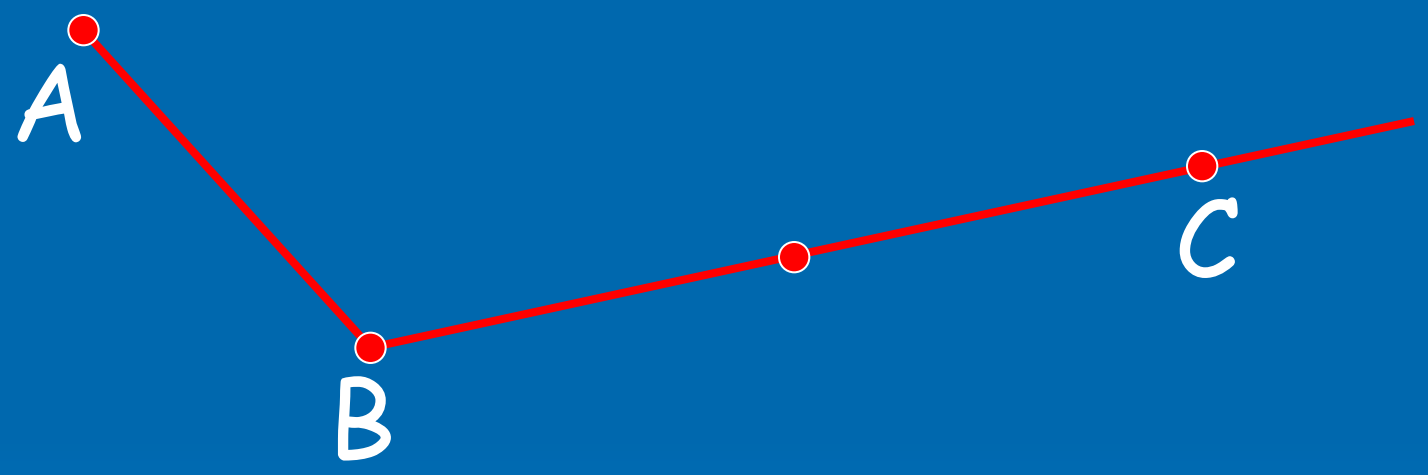
A
B
C

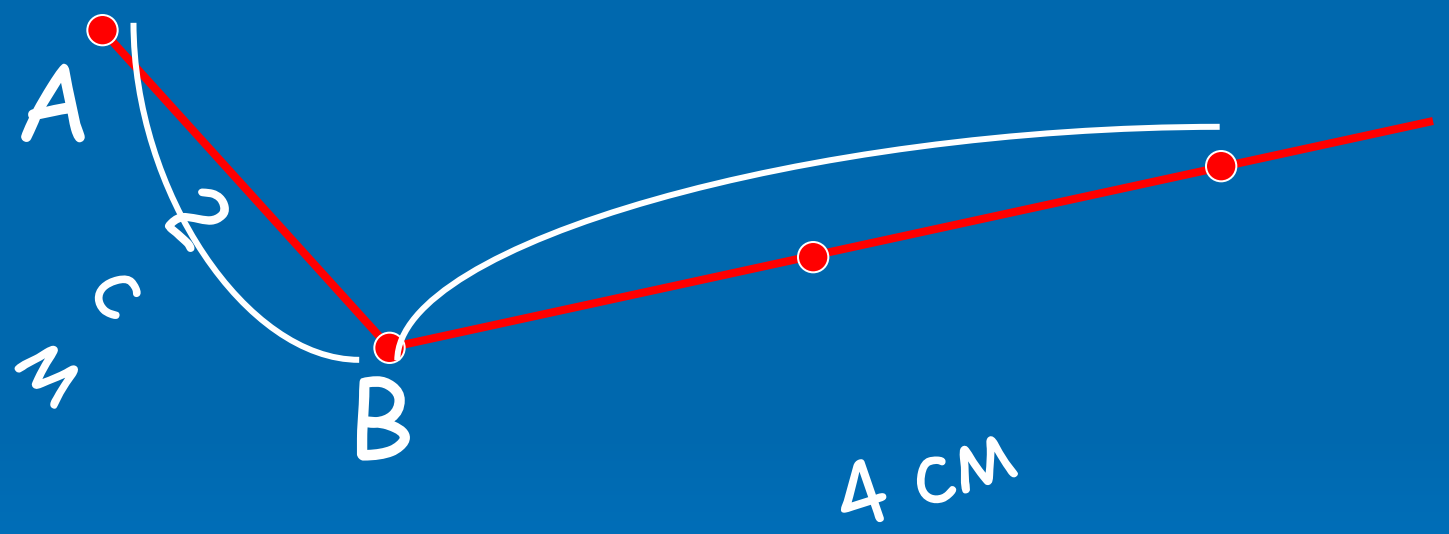

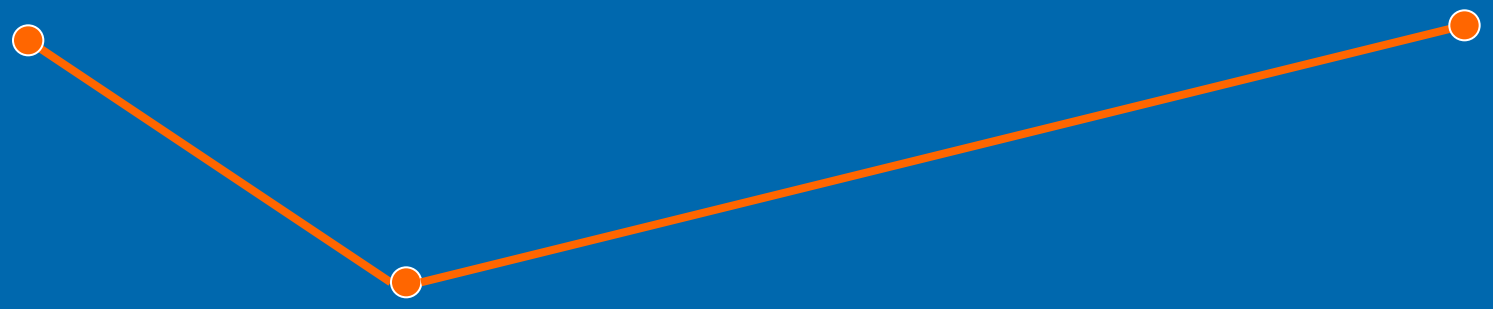

2+4=6 см

1 зв. – 3 см

2 зв. – 6 см

1 зв. – 3 см.

2 зв. – 6 см.

3+6=9 см.

Домашнее задание:

- Номера 58, 60.
- Выполнить дома рисунок – чертеж фантастического человечка или животного, состоящего только из ломаных линий. Попробуйте измерить длину ломаных линий, из которых он состоит.

Спасибо за внимание!!!

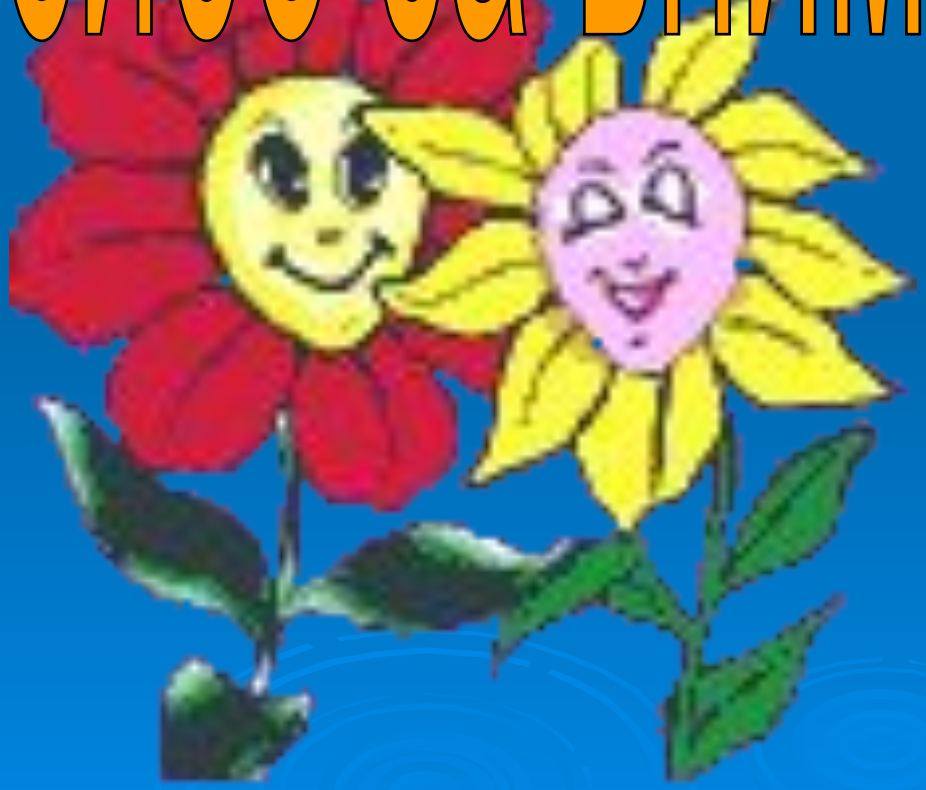