Спасибо за работу!

Спасибо за внимание!

Спасибо за работу!

Всем! Всем! Добрый день!

Прочь с дороги, наша лень!

Не мешай трудиться!

Не мешай учиться!

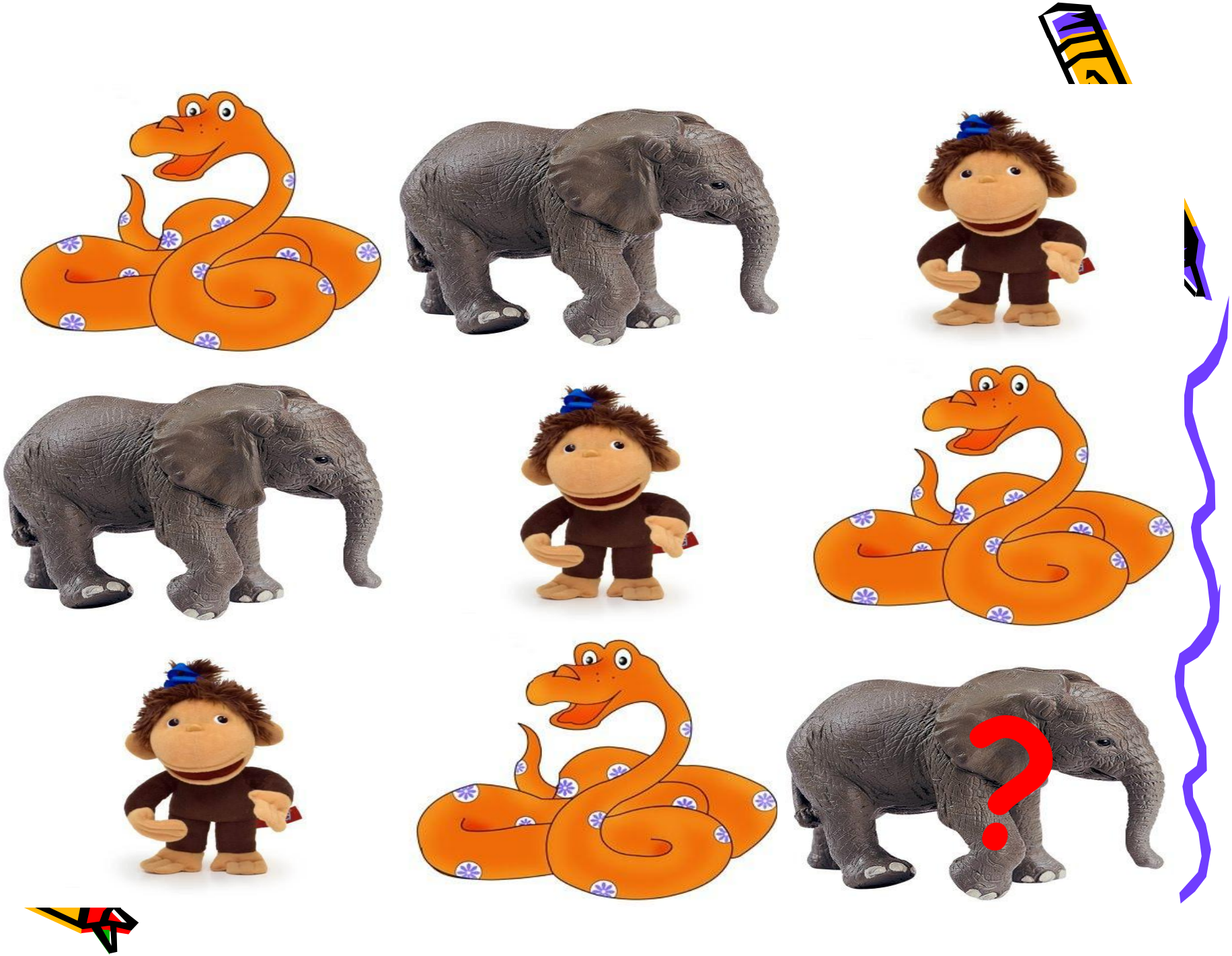

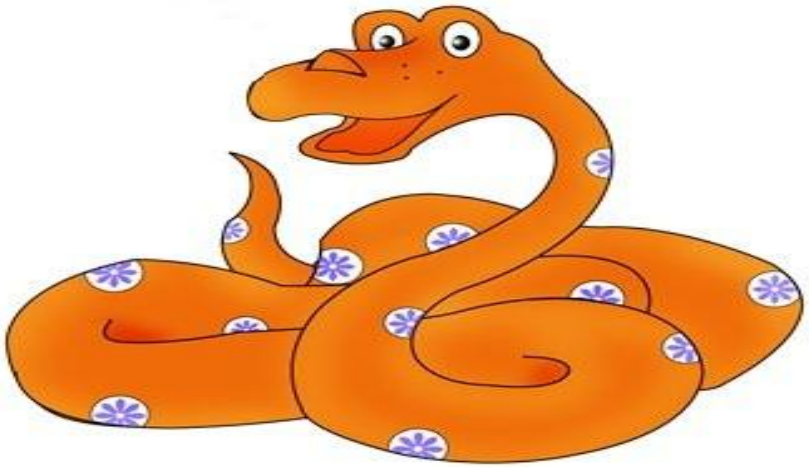

1 см

9 см

2 дм

4 см

8 см

Дециметр (дм)

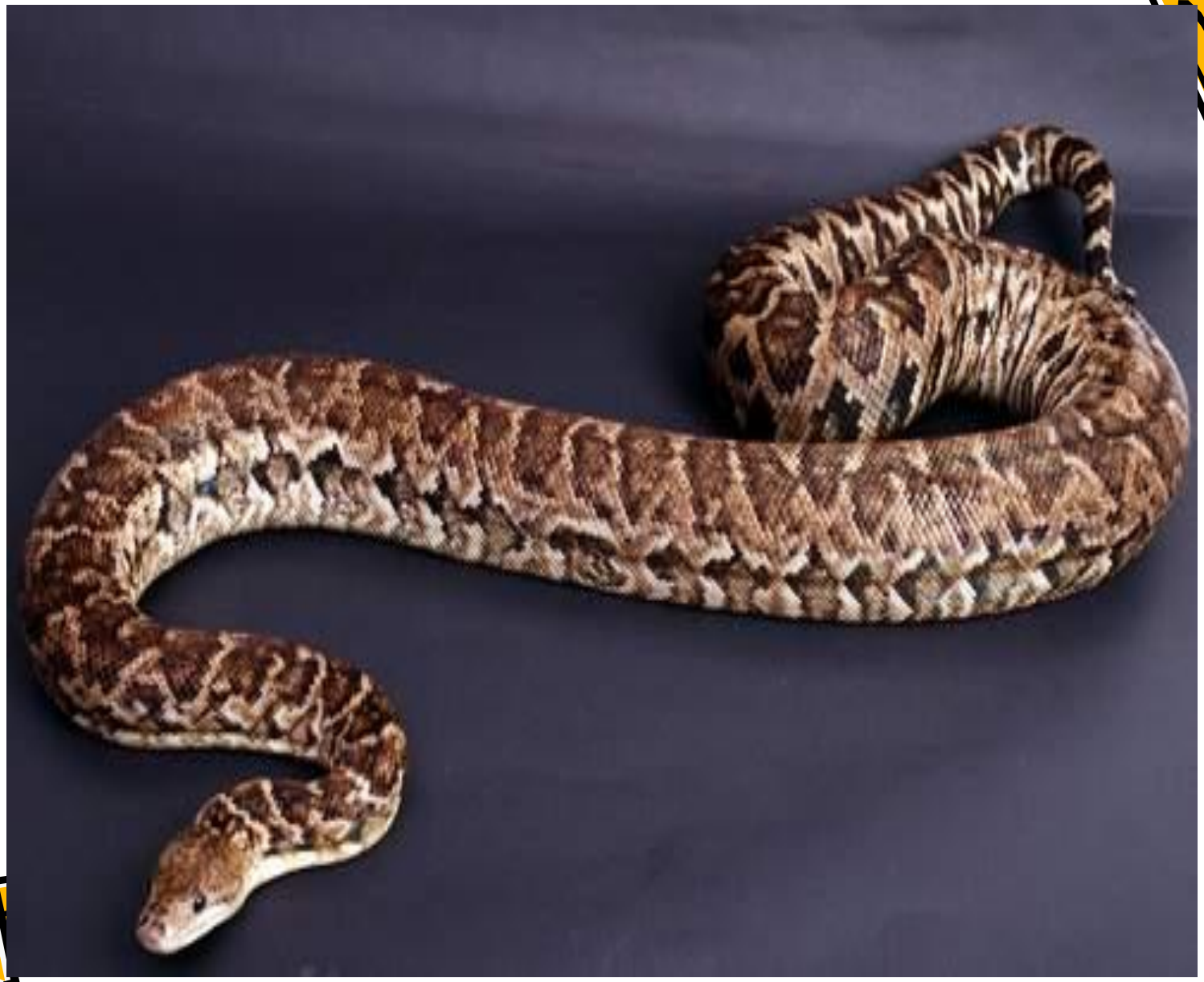

10 СМ = 1 ДМ

1 ДМ = 10 СМ

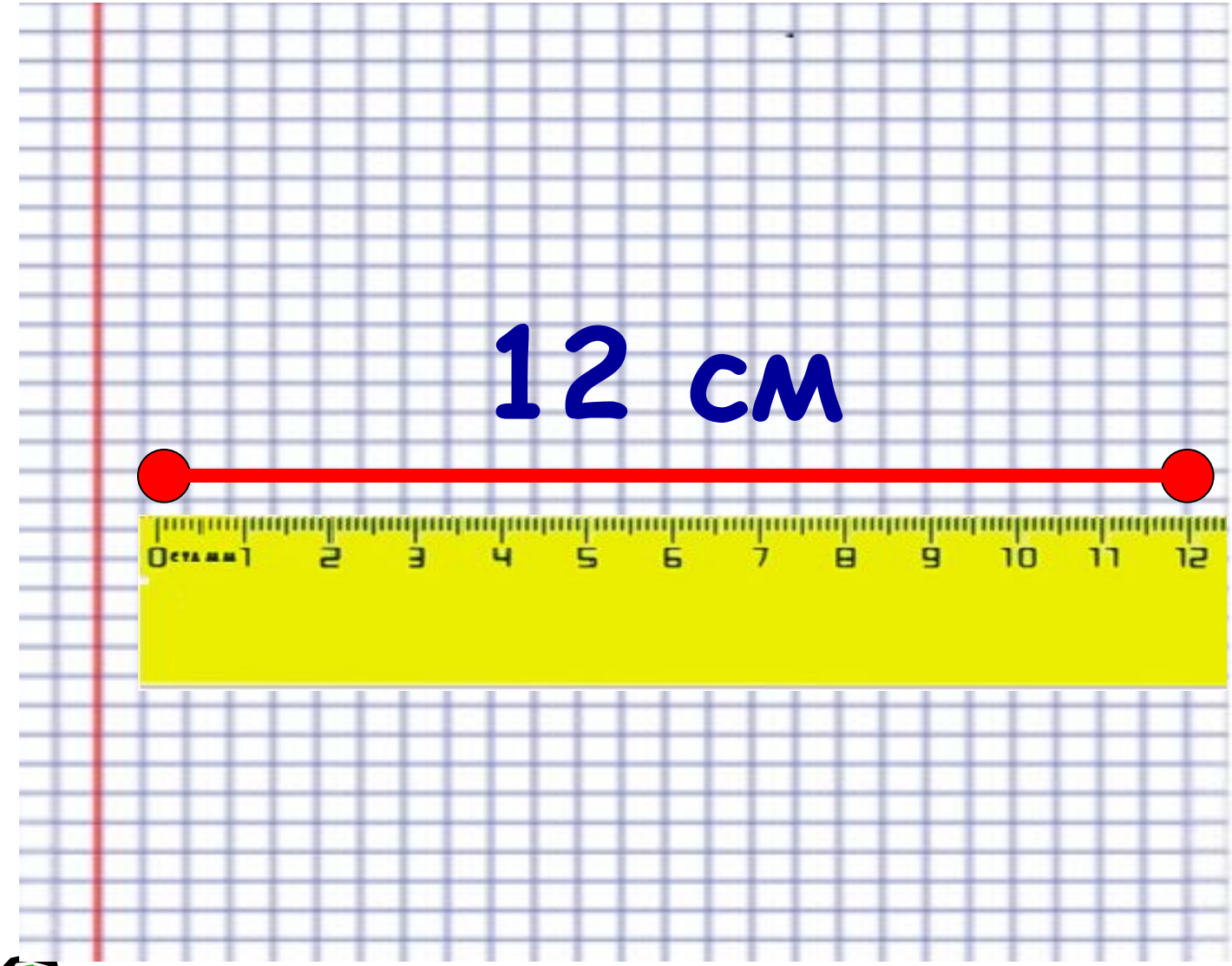
12 см
0 см 1 2 3 4 5 6 7 8 9 10 11 12

Хвост

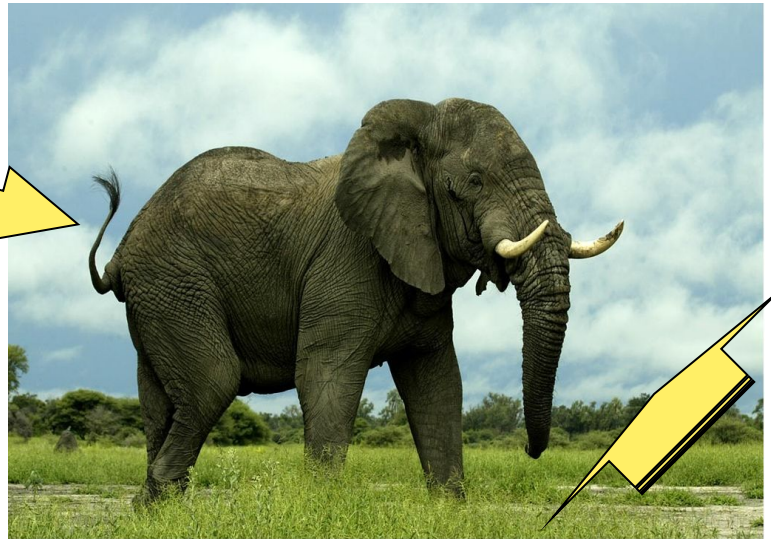

Хобот

У слоненка длина хвоста 3 дм, а хобота на 7 дм больше. Чему равна длина хобота?

ЗАДАЧА

Хвост – 3 дм

Хобот - ? на 7 дм больше

17см = 1дм 7см

19см = 1дм 9см

11см = 1дм 1см

2 дм + ? дм = 5дм

4 дм + ? дм = 7дм

8 дм - ? дм = 7дм

3 дм . < . 9 дм

1 дм . = . 10 см

6 дм . > . 4 дм

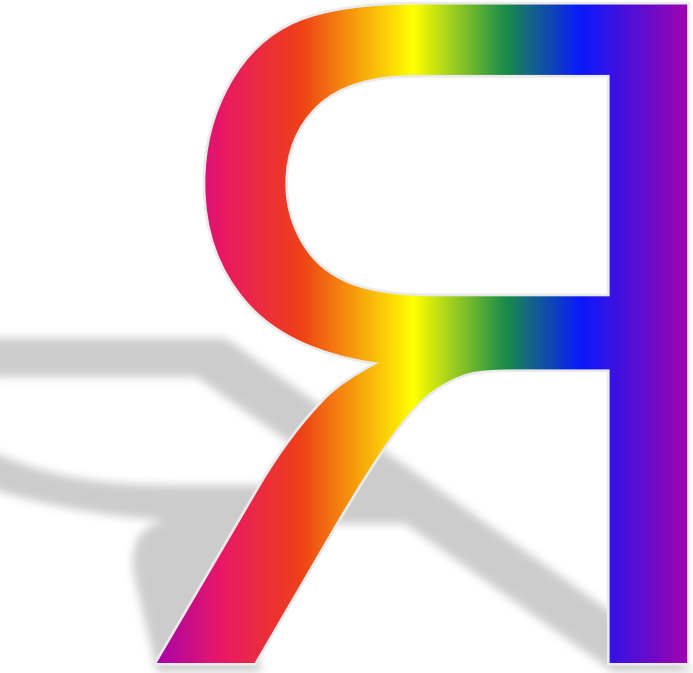

- з н а ю

- запомнил

- с м о г

Конец!!!!!!

1 см

1 дм

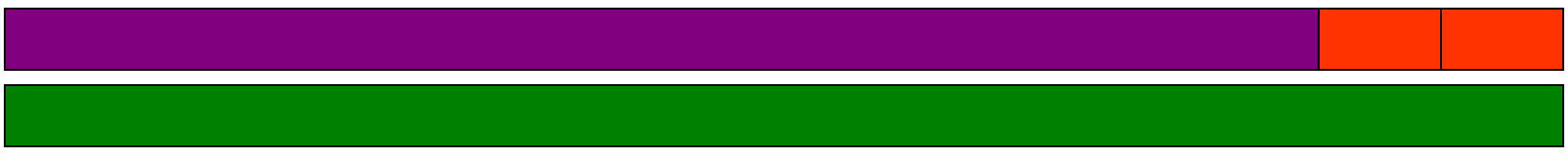

1 дм 2 см = 12 см

11 12 13 14 15