http://nachalo4ka.ru/

Сравнение групп предметов. Сравнение чисел. Вычитание чисел в пределах 3. Знак вычитания (-).

Подготовила:
Сазонова Лариса Александровна

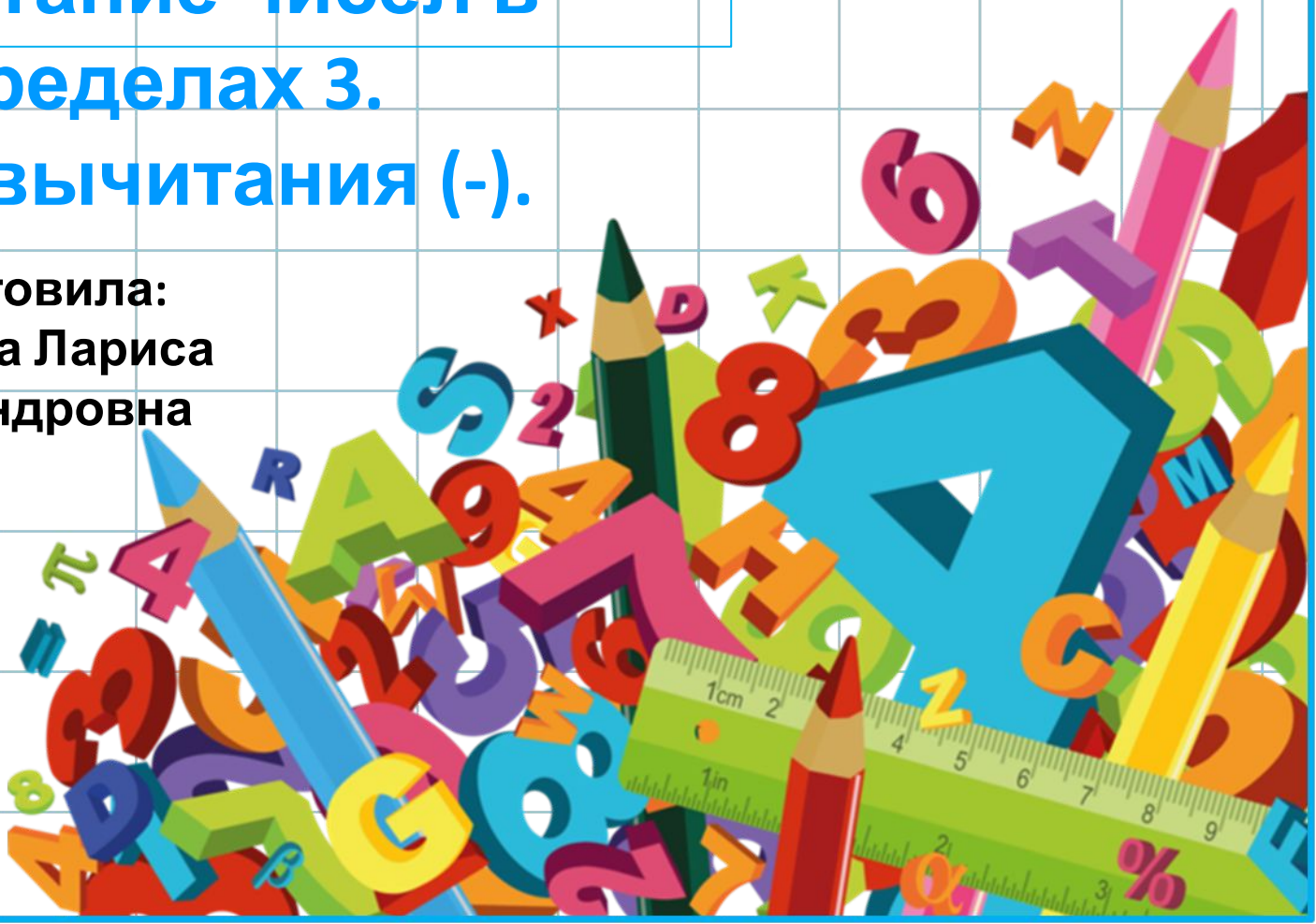

Определи, какое число больше.

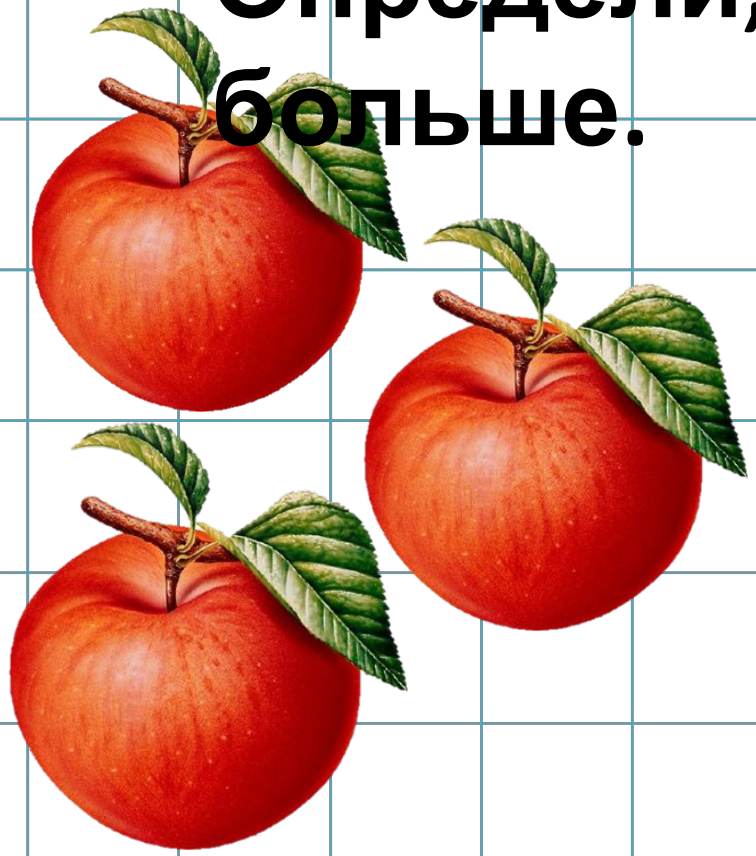

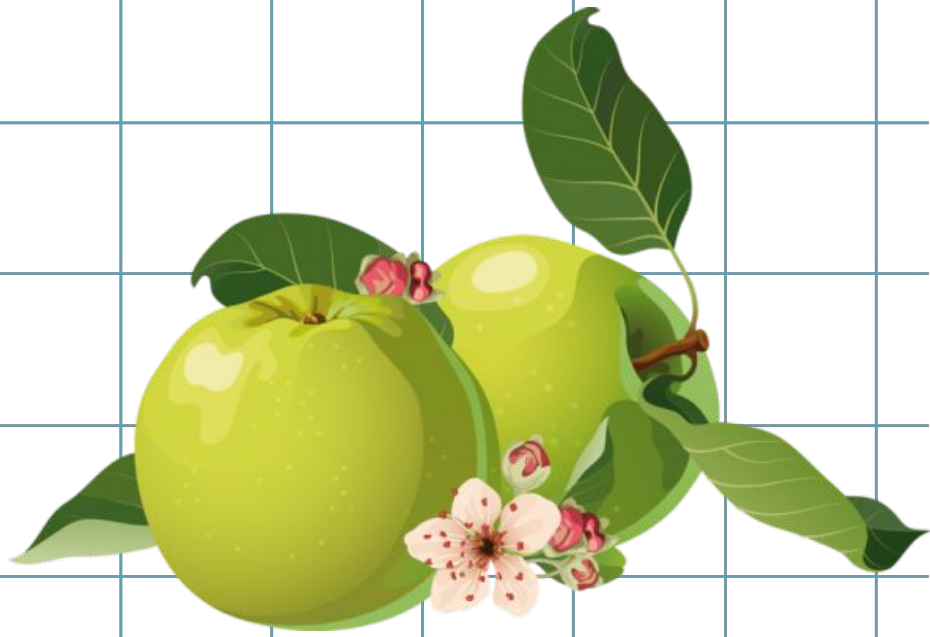

3

2

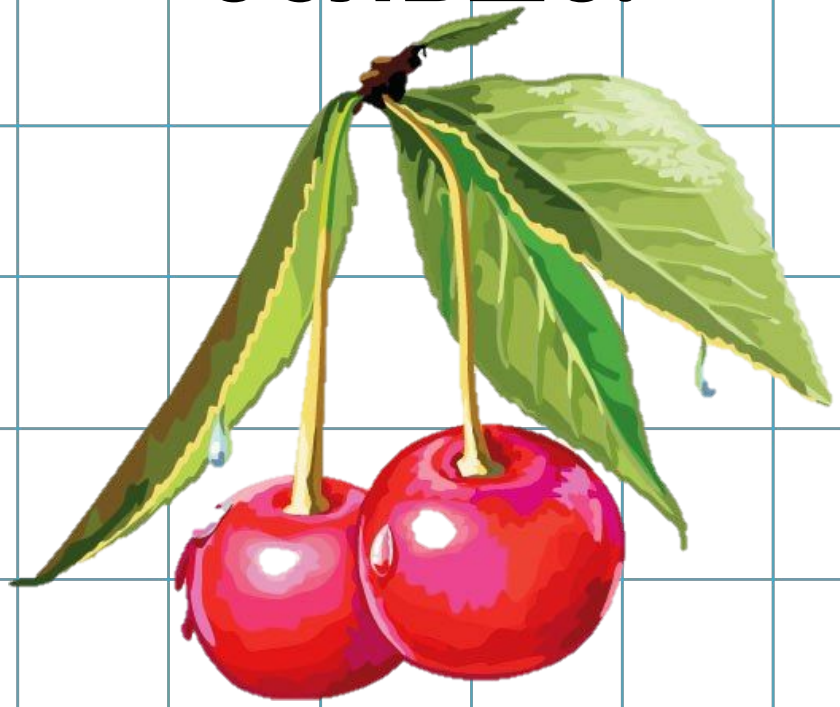

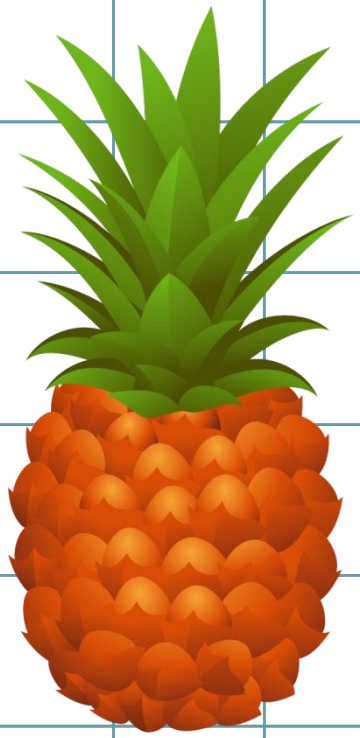

Определи, какое число больше.

2

1

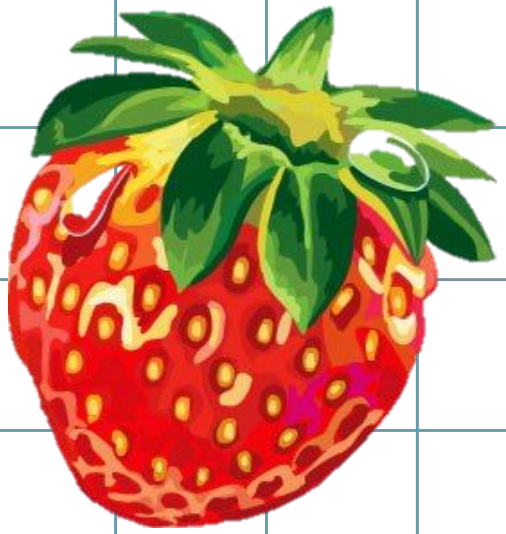

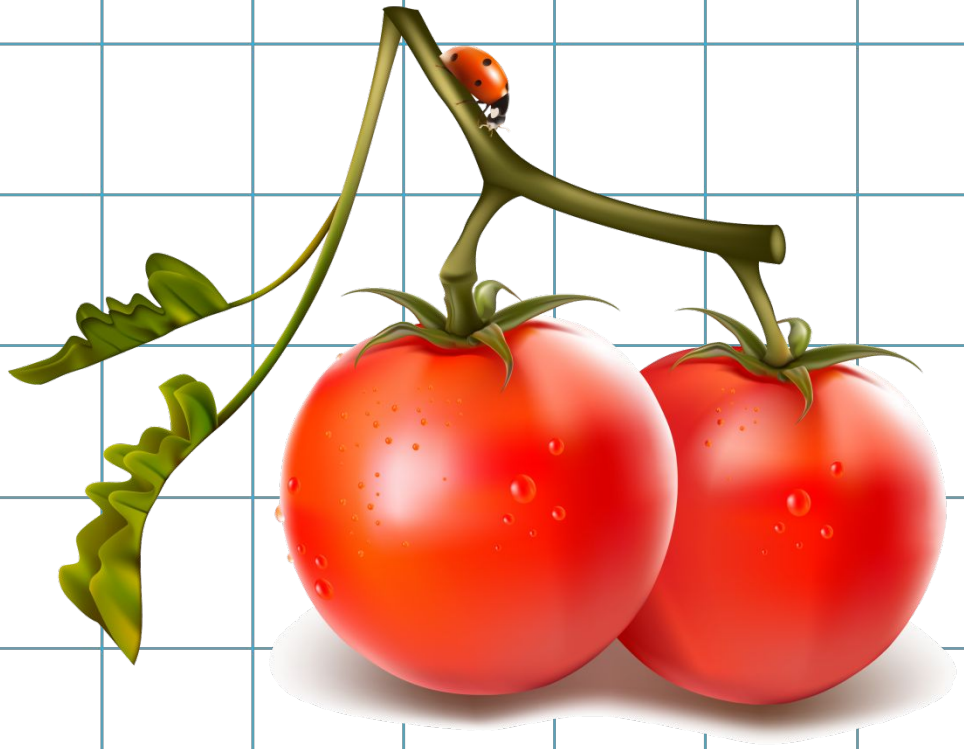

Определи, какое число меньше.

1

2

Определи, какое число меньше.

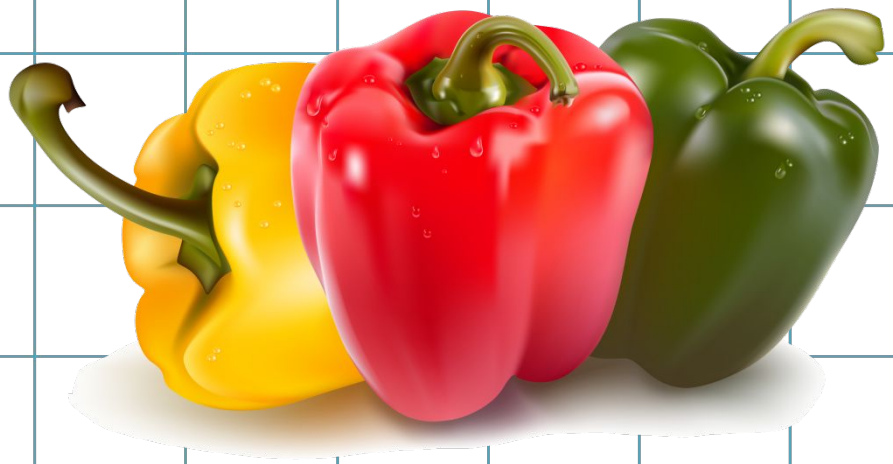

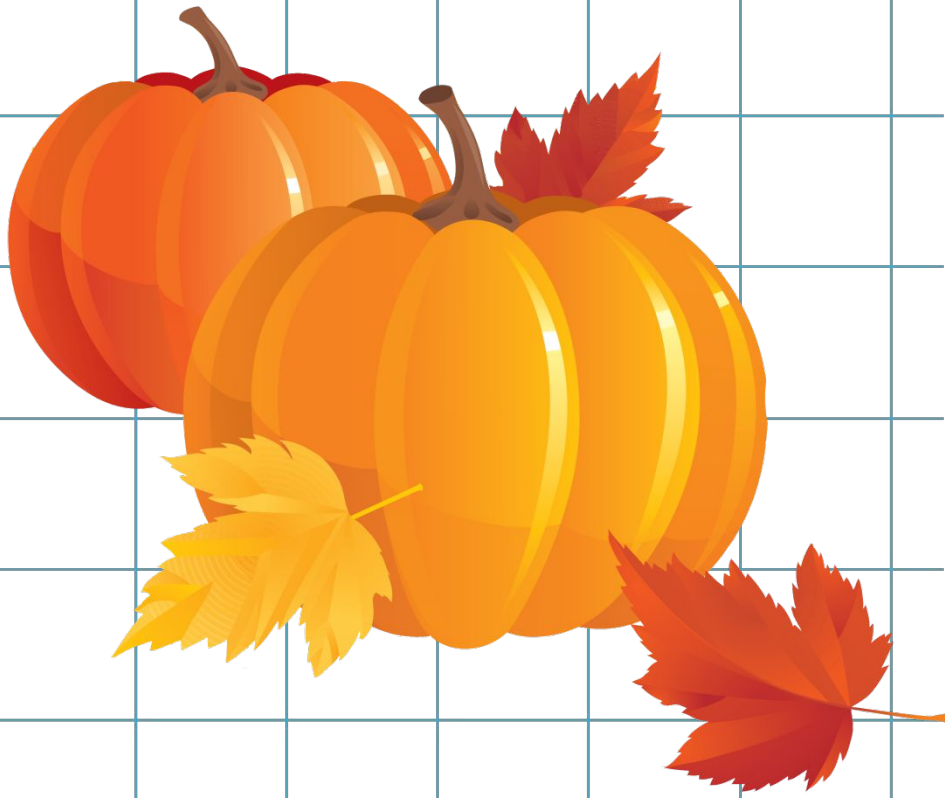

3

2

Определи, какое число меньше.

3	2
1	3
3	2

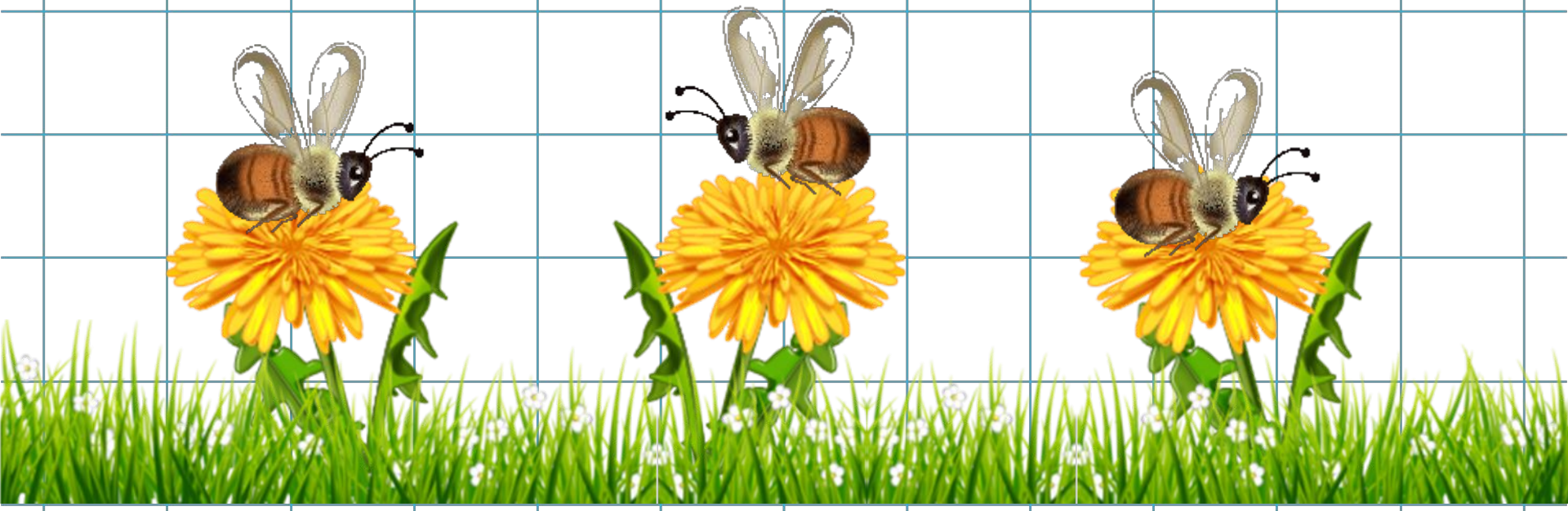

Определи, какое число больше.

1	2
3	1
2	3

3 - 2 = 1

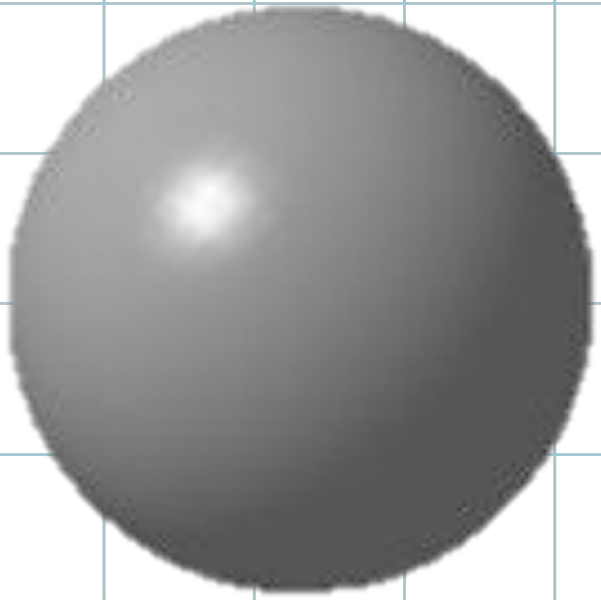

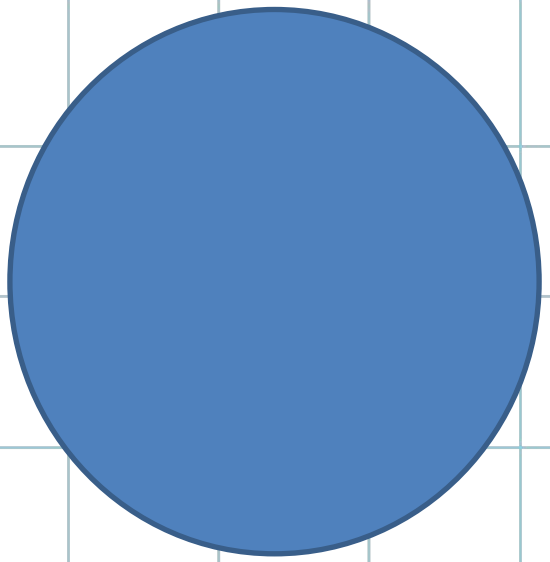

ша
р

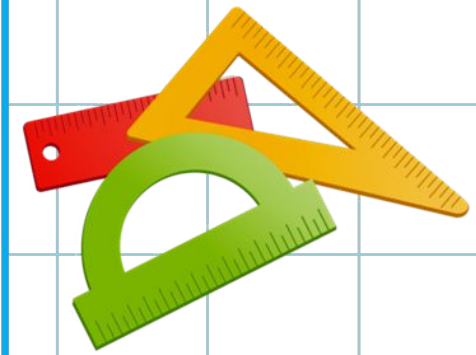

круг

Определи, какие предметы имеют форму шара.

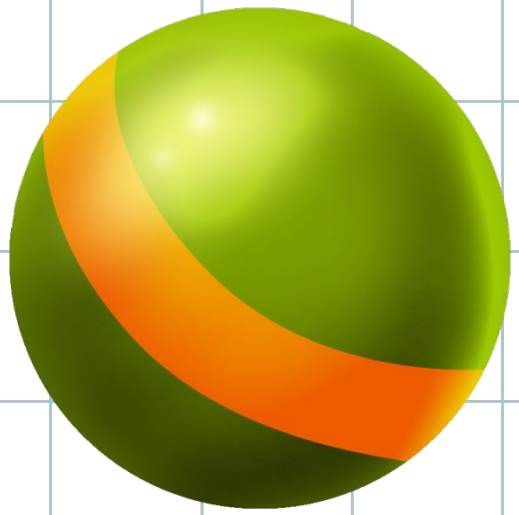

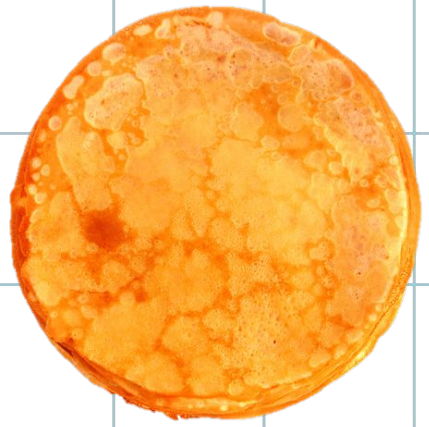

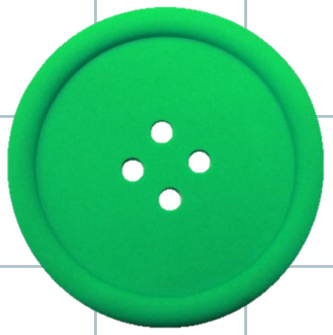

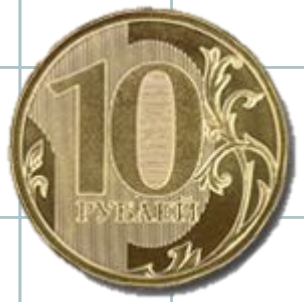

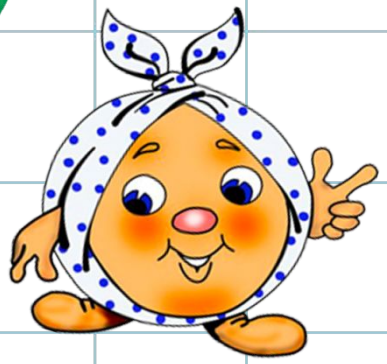

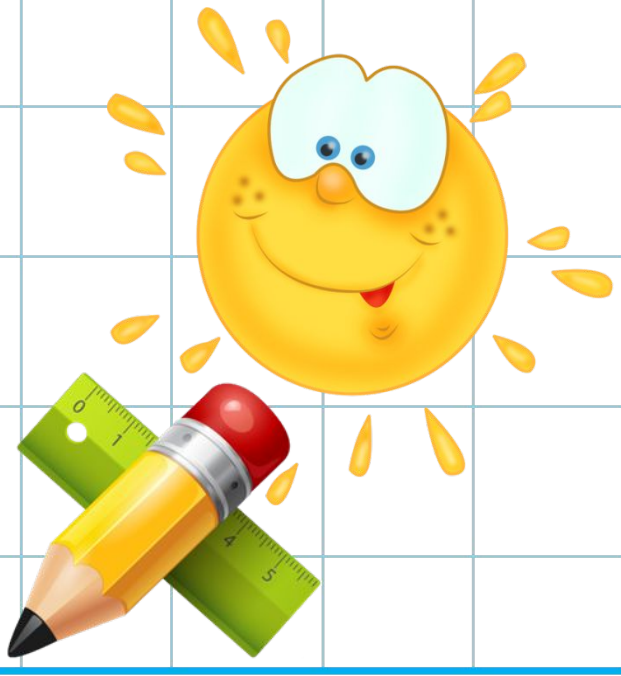

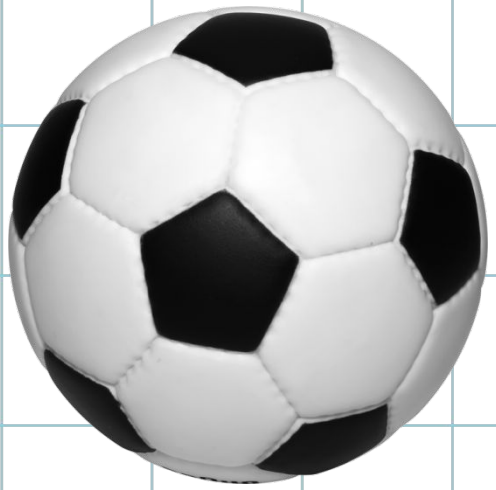

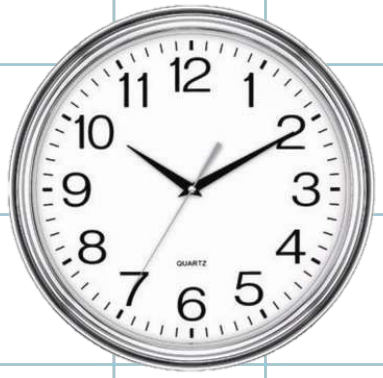

Определи, какие предметы имеют форму круга.

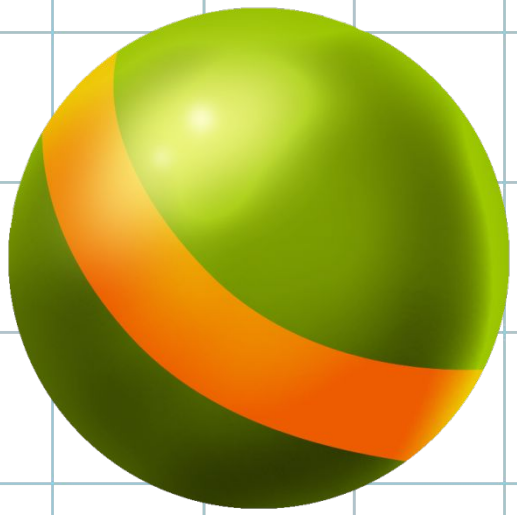

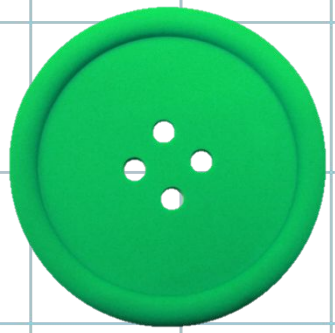

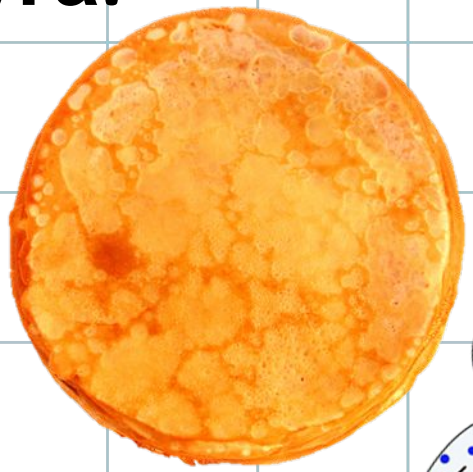

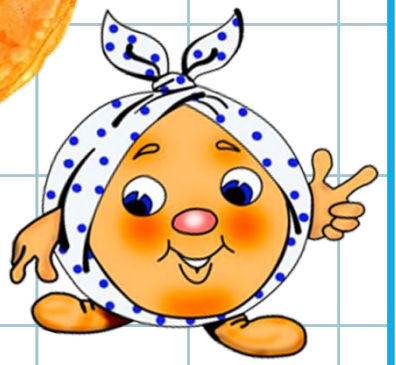

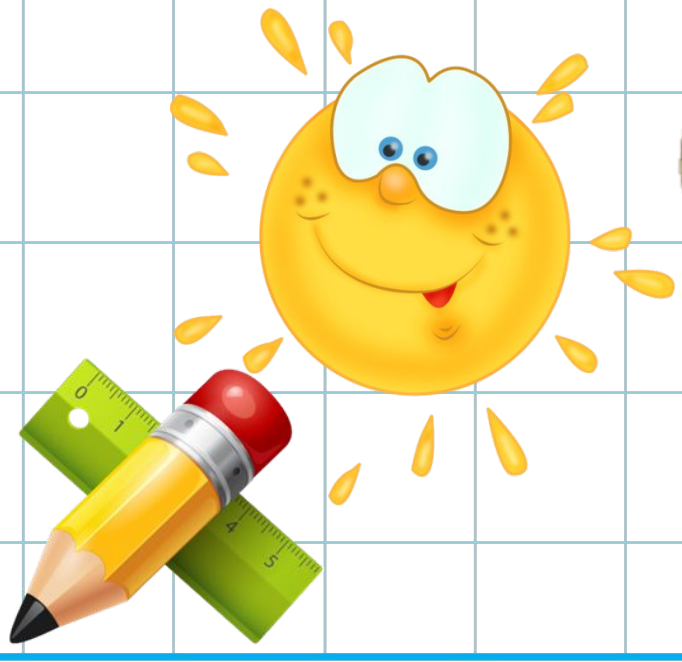

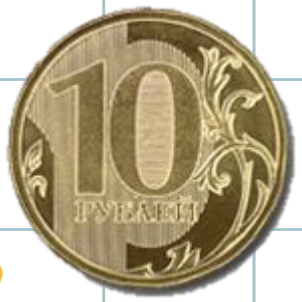

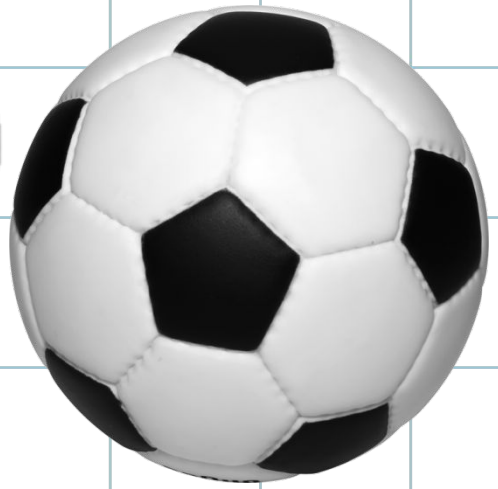

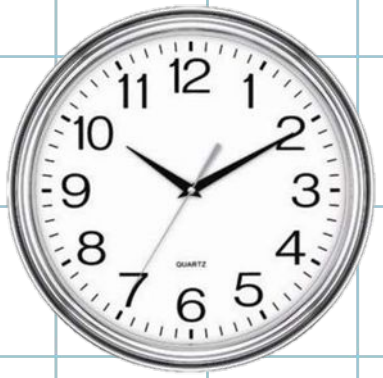