Число семь. Цифра 7.

Математика, 1 класс

учитель Павлова О.А.

1 2 3 4 5 6 7 8 9 10

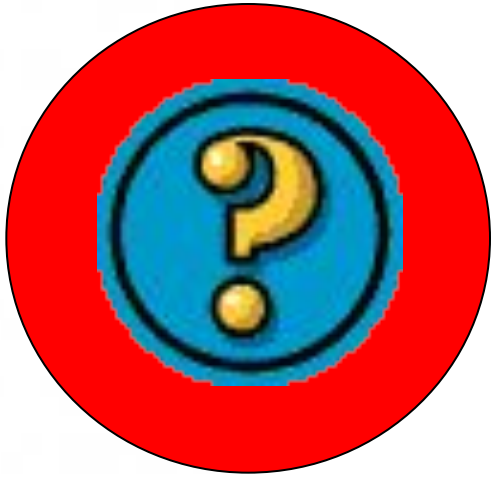

Помоги Пете ответить на вопросы. Сколько вагонов было?

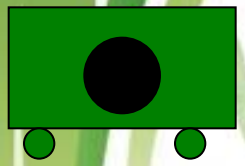

Помоги Пете ответить на вопросы. Сколько вагонов было?

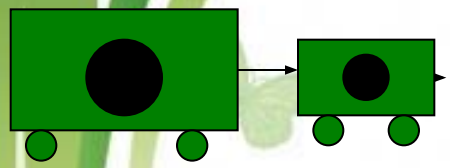

Помоги Пете ответить на вопросы. Сколько вагонов было?

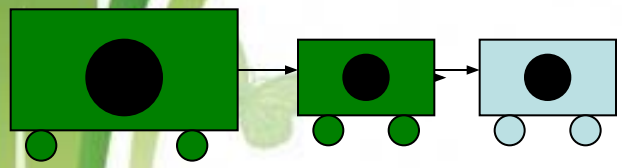

Помоги Пете ответить на вопросы. Сколько вагонов было?

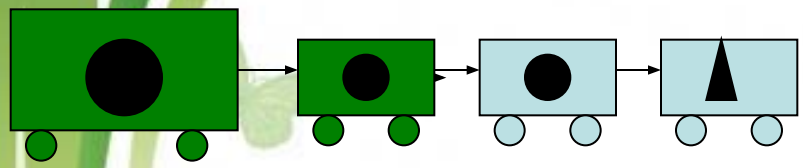

Помоги Пете ответить на вопросы. Сколько вагонов было?

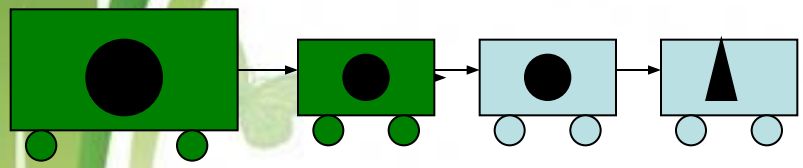

Помоги Пете ответить на вопросы. Сколько вагонов было?

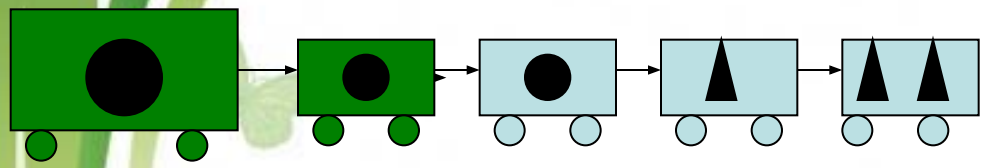

Помоги Пете ответить на вопросы. Сколько вагонов было?

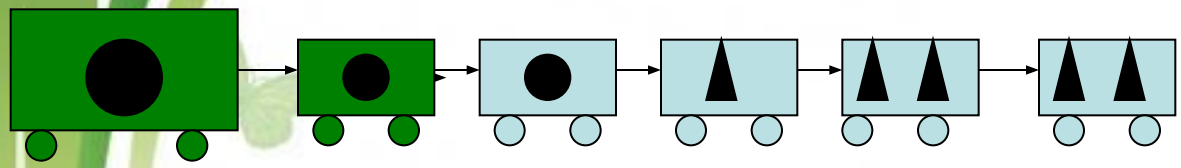

- Помоги Пете ответить на вопросы.
- Сколько вагонов стало?

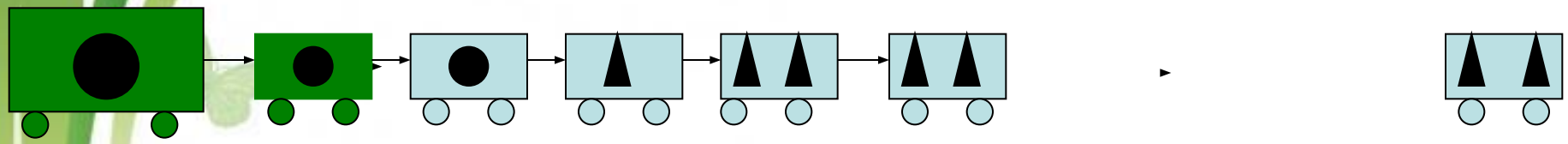

-Составь выражение к рисунку:

6 + ___

Тема урока:

Число 7. Цифра 7.

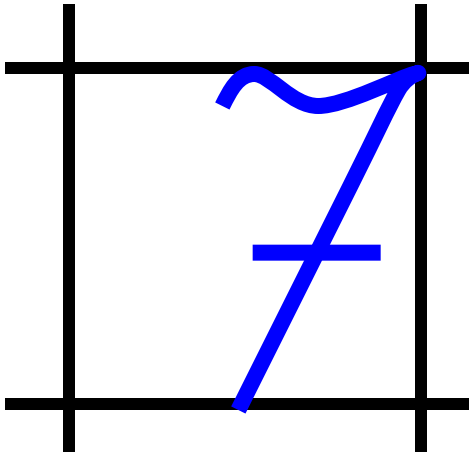

Вот семёрка – кочерга.

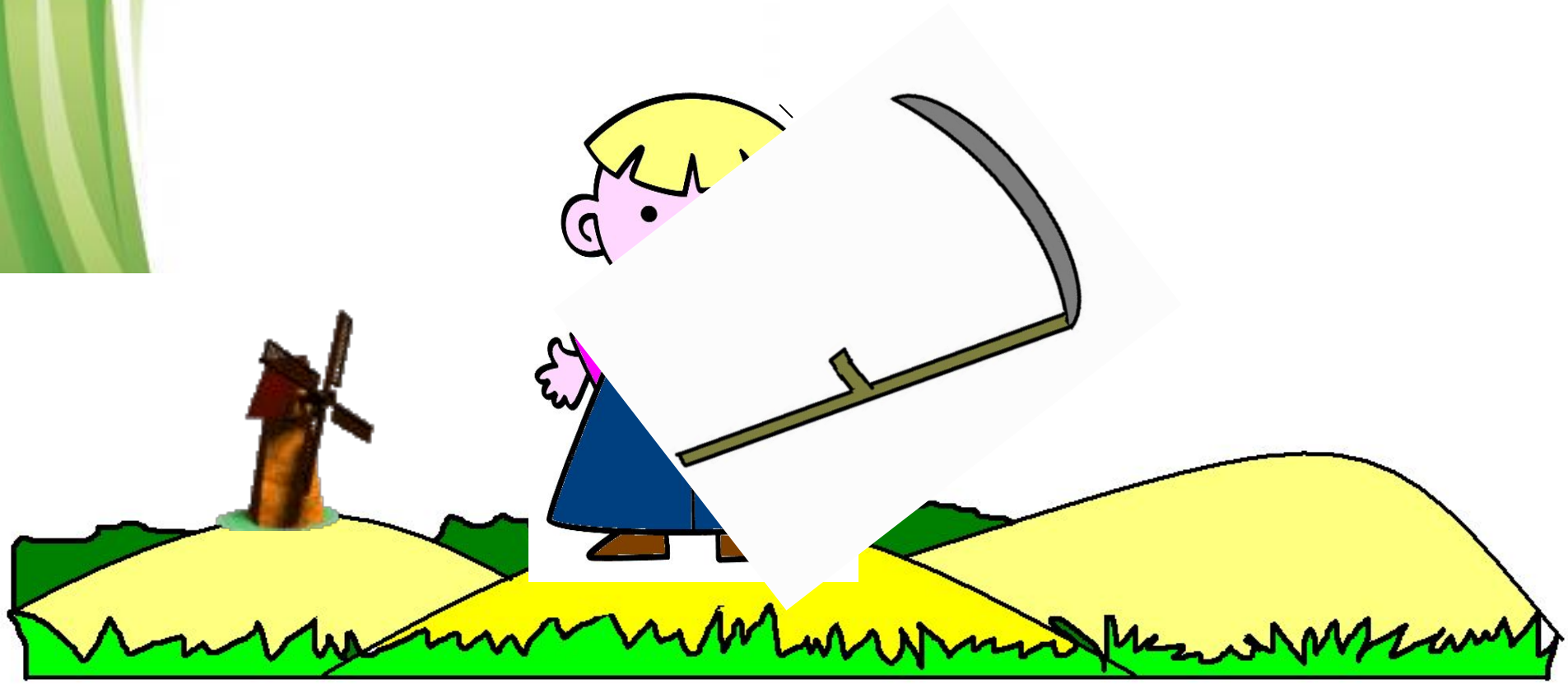

У неё одна нога.

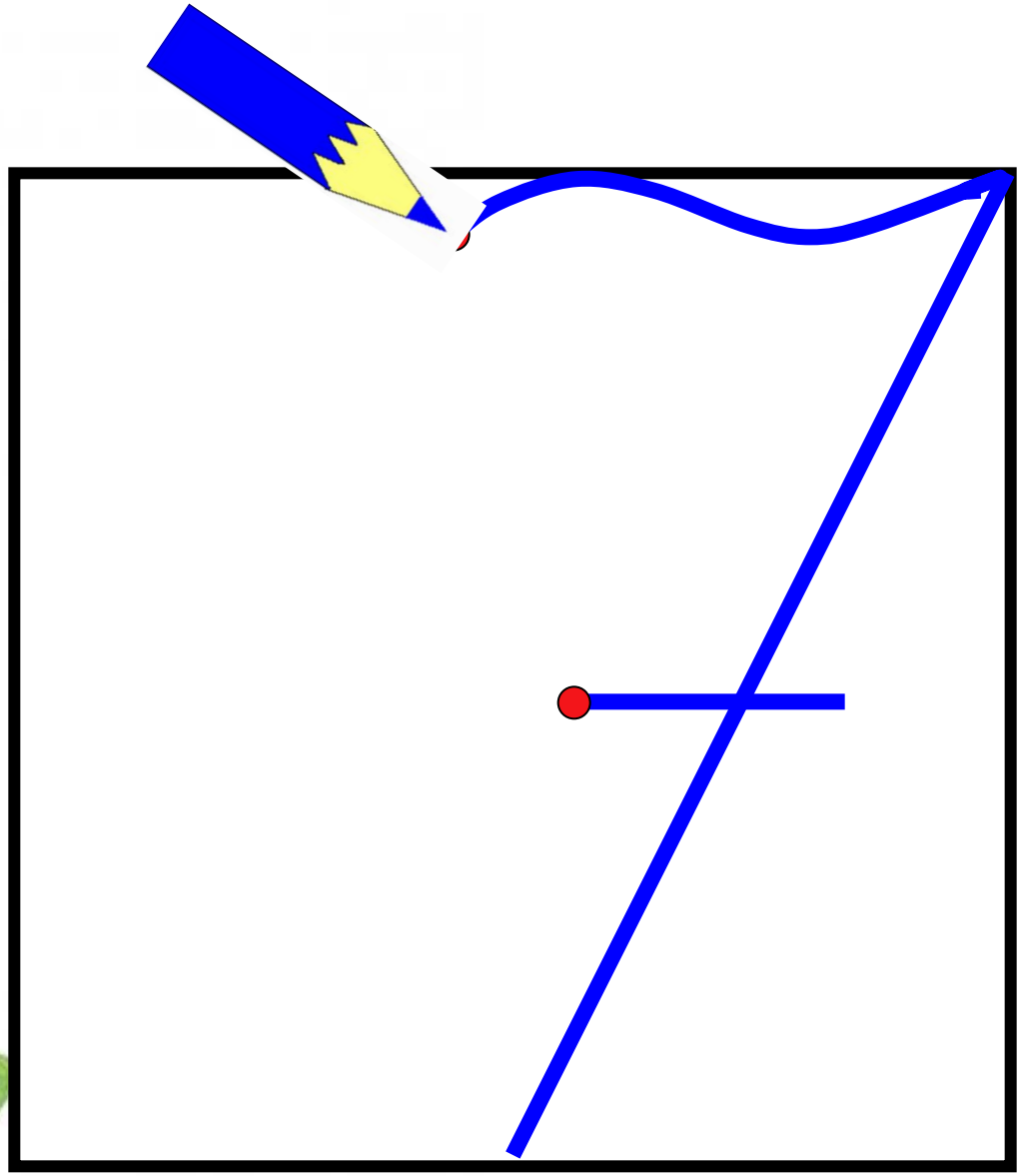

Семь – точно острая коса.

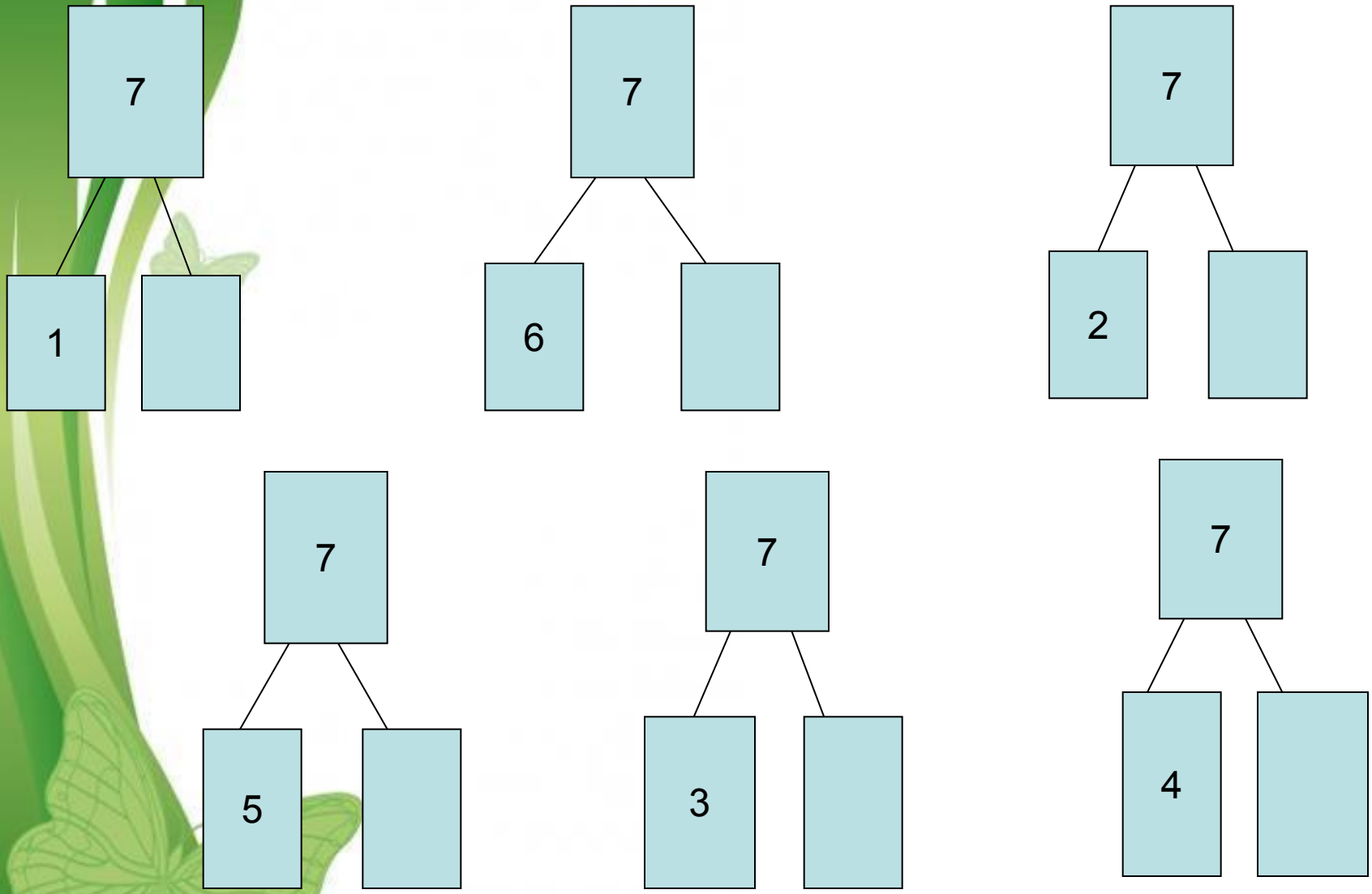

Коси, коса, пока остра.

7
1
7
6
7
2
7
5
7
3
7
4

Допиши недостающие числа в «окошечки»

5 + ☐ = 7

7 - ☐ = 2

7 – 1 = ☐

2 + ☐ = 7

☐ + 4 = 7

☐ - 4 = 3

7 цветов у радуги

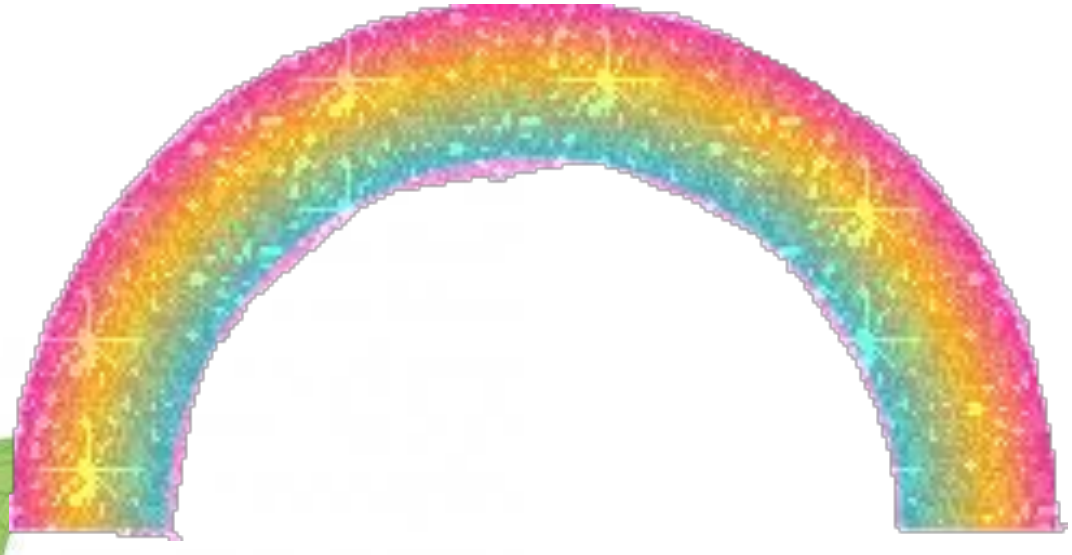

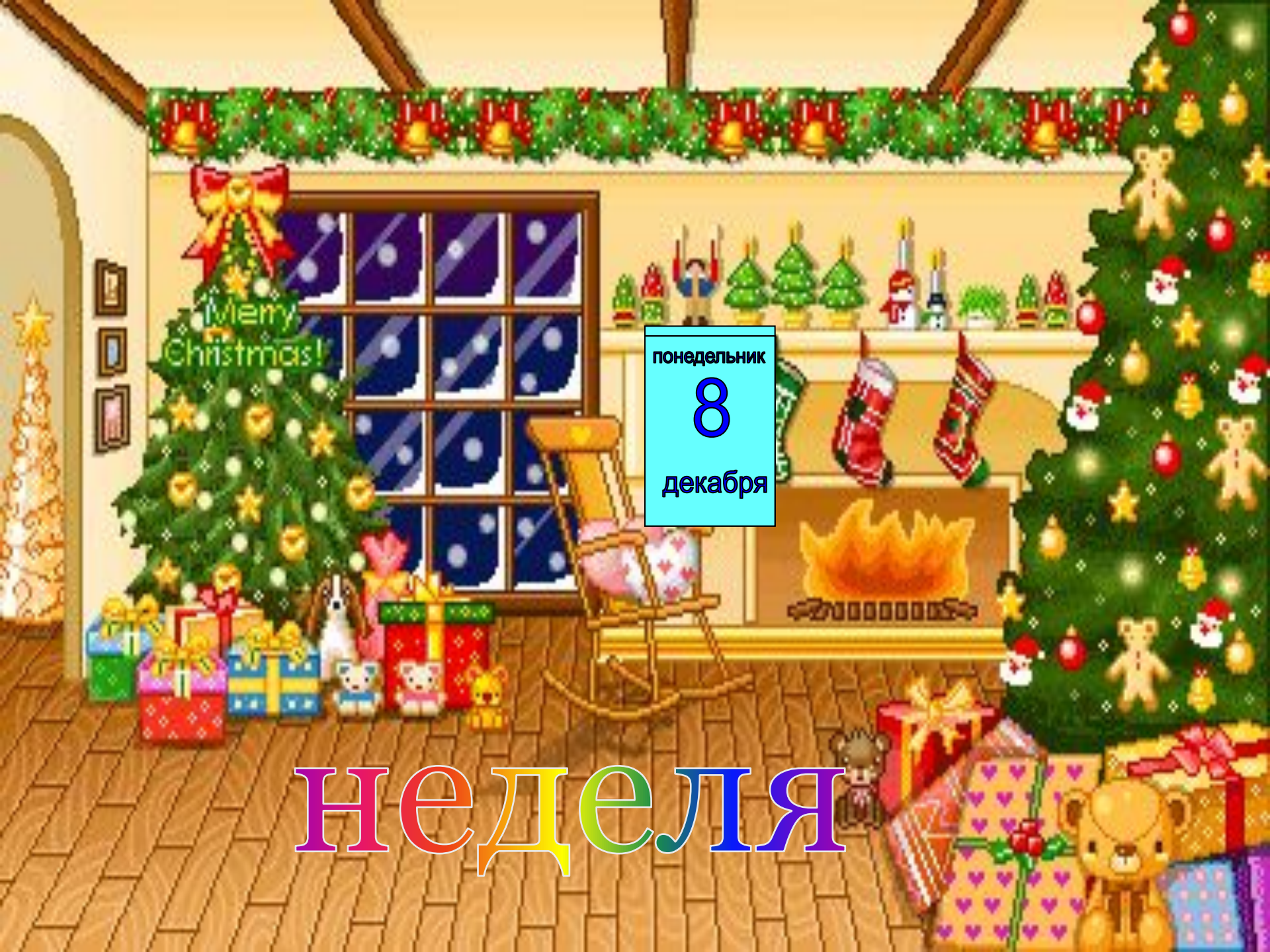
Merry Christmas!
понедельник
8
декабря
неделя

7 чудес света

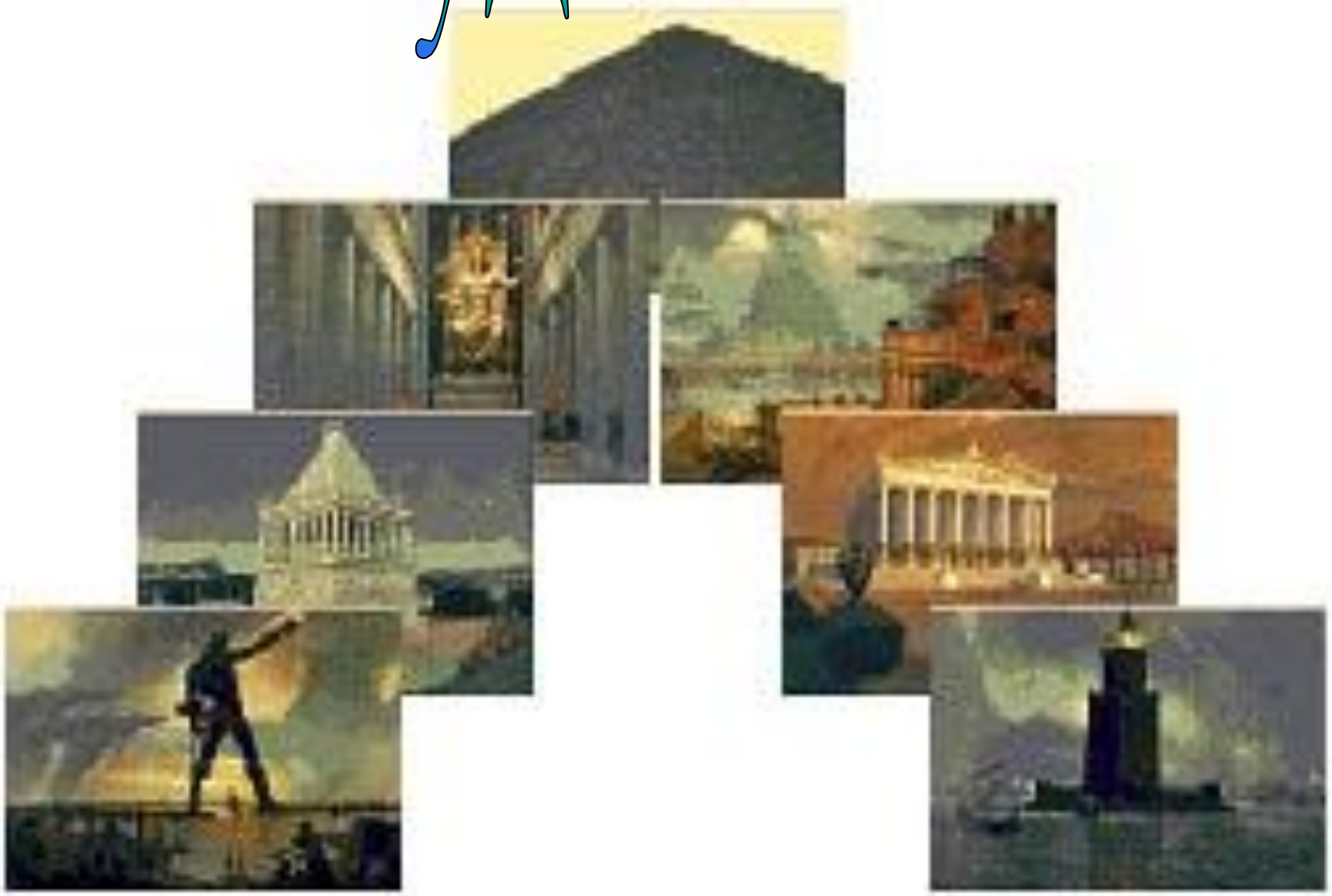

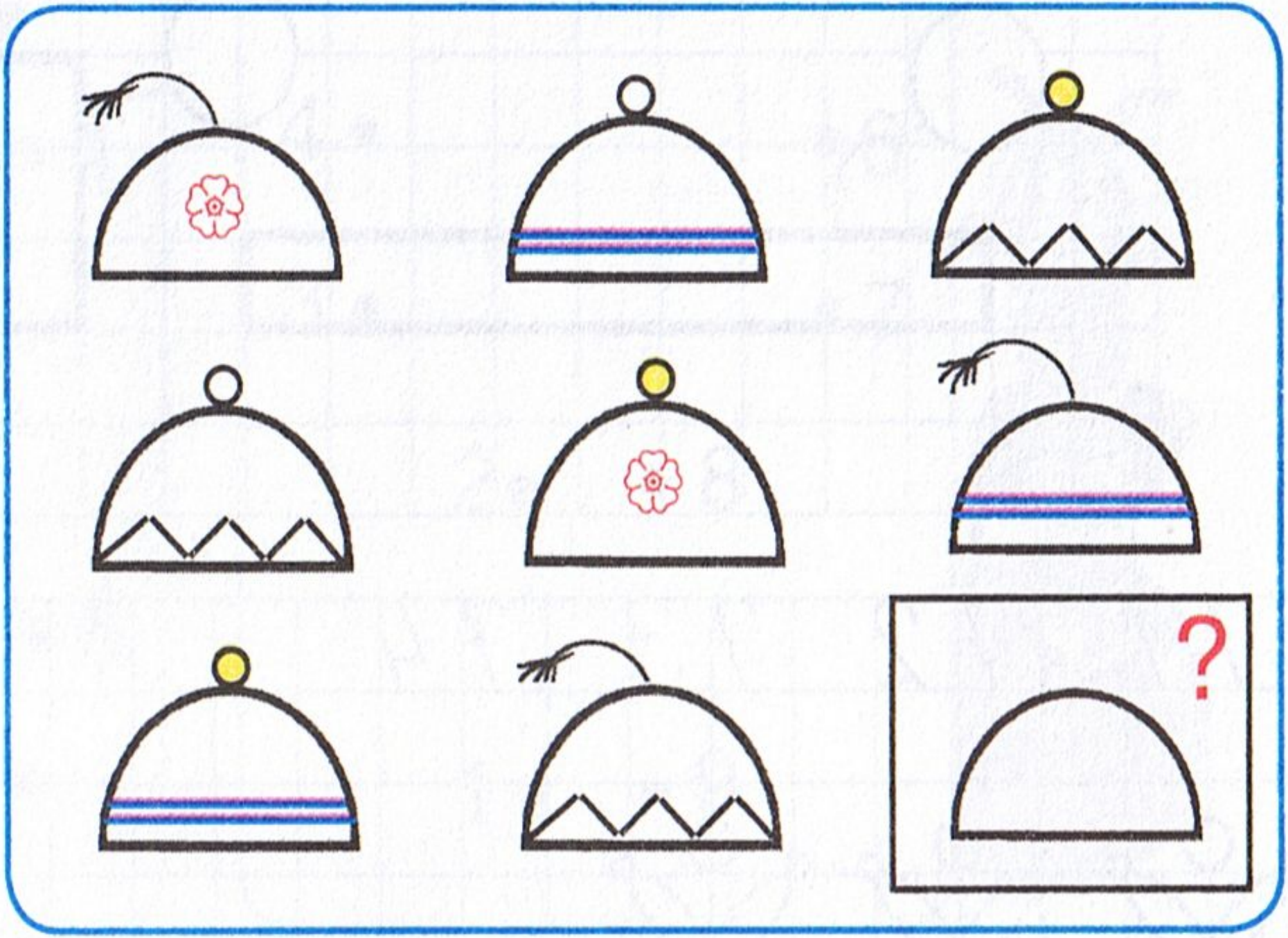

Какие числа спрятаны в «окошках»?

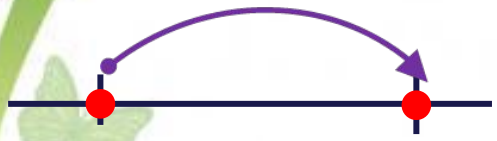

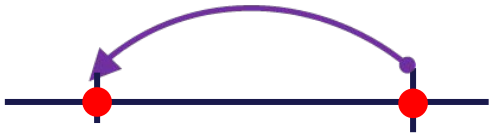

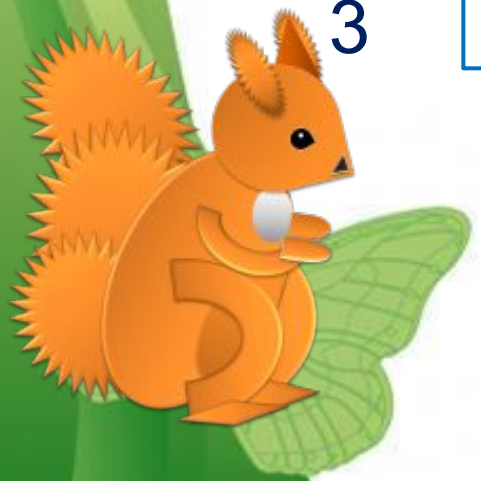

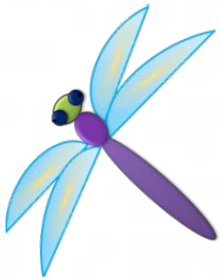

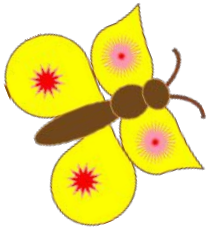

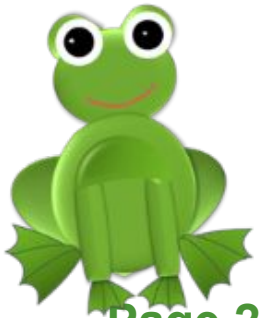

+4

1 ☐

2 ☐

3 ☐

-4

☐ 7

☐ 6

☐ 5

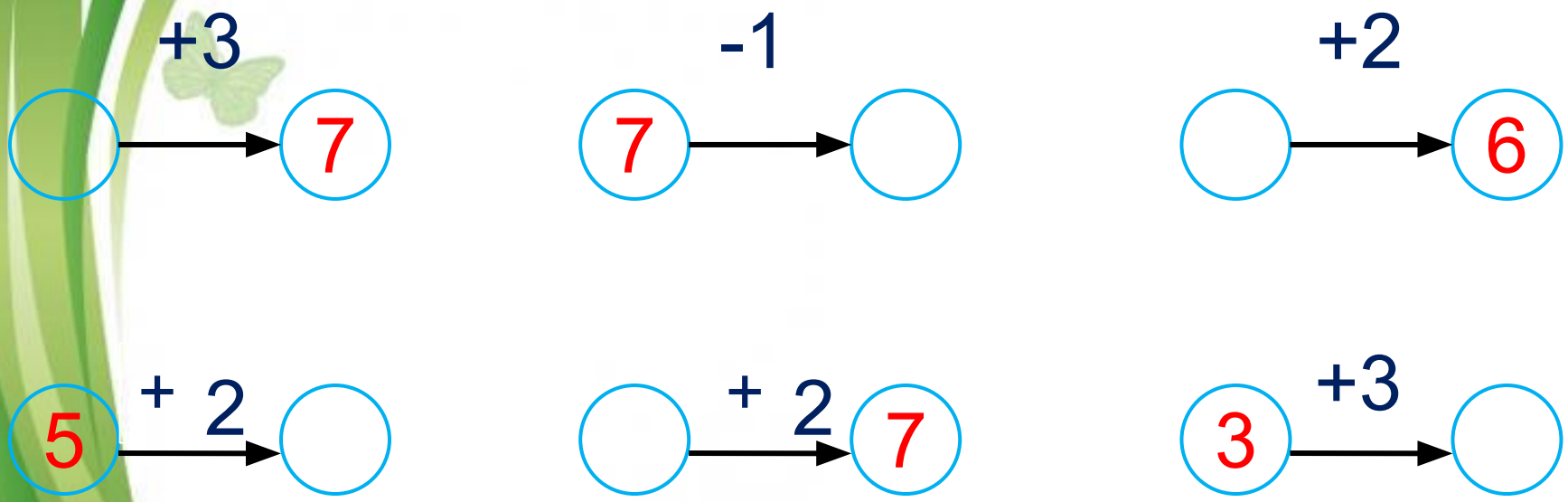

Петя забыл записать числа в «окошках». Расскажи, какие это числа?

1 2 3 4 5 6 7

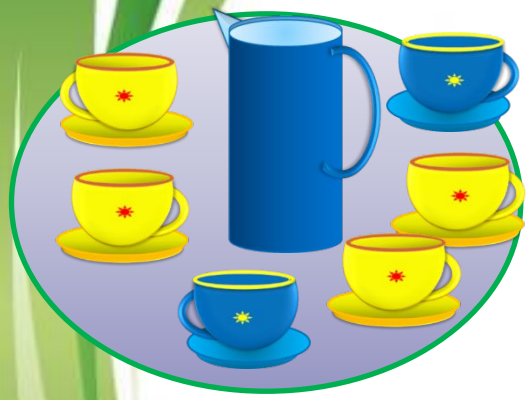

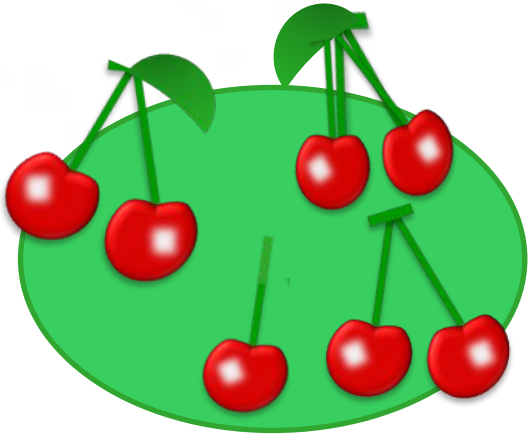

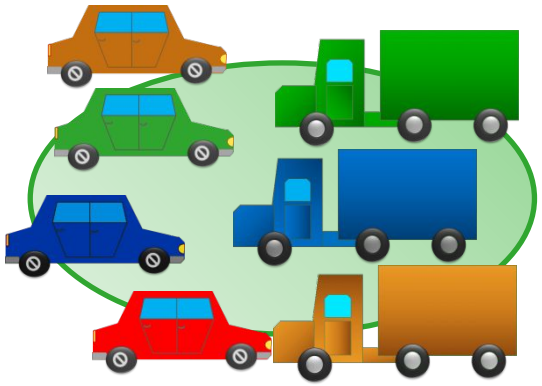

Какие равенства можно записать к рисункам ребят?

- Придумай другие рассказы к каждому из равенств.

2 + 2 + 2 + 1 =7

2 + 4 + 1 = 7

3 + 4 = 7

7 – 2 = 5

7 – 3 = 4

7 – 1 = 6

7 – 4 = 3

1 + 6 = 7

М О Л О Д Ц Ы !

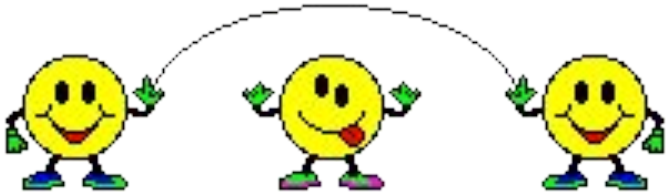