Путешествие «По кругу»

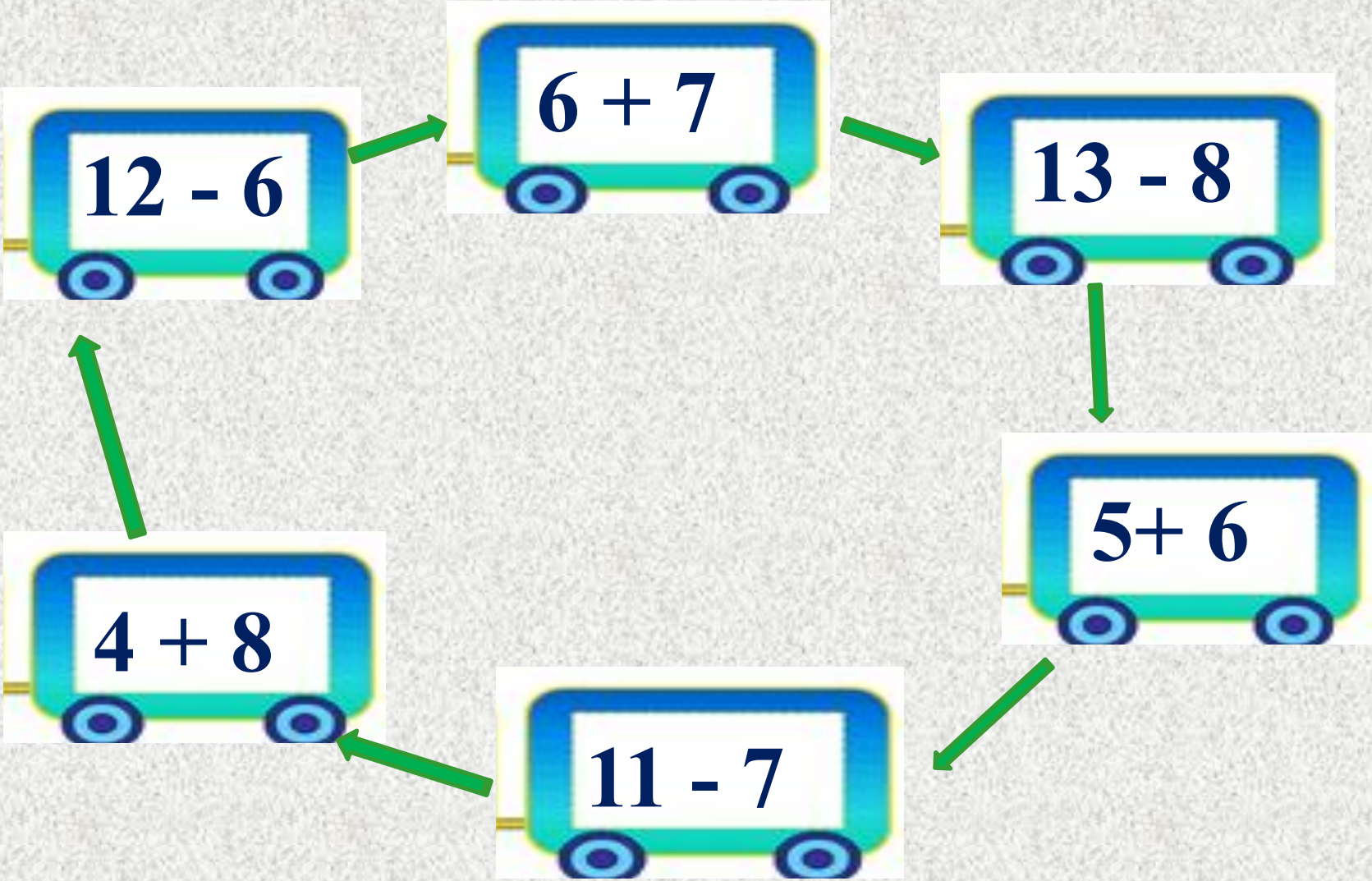

Заполни в таблице значения суммы

слагаемое	9	7	6	9	5	8	8
слагаемое	2	5	7	4	6	5	6
значение суммы	11	12	13	13	11	13	14

Урок математики во 2 классе
УМК «Гармония»

Состав числа 14.
Поиск закономерностей

Как получить число 14?

Найди закономерность и впиши пропущенное число

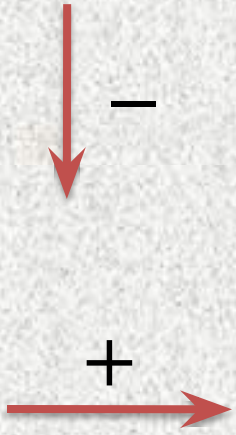

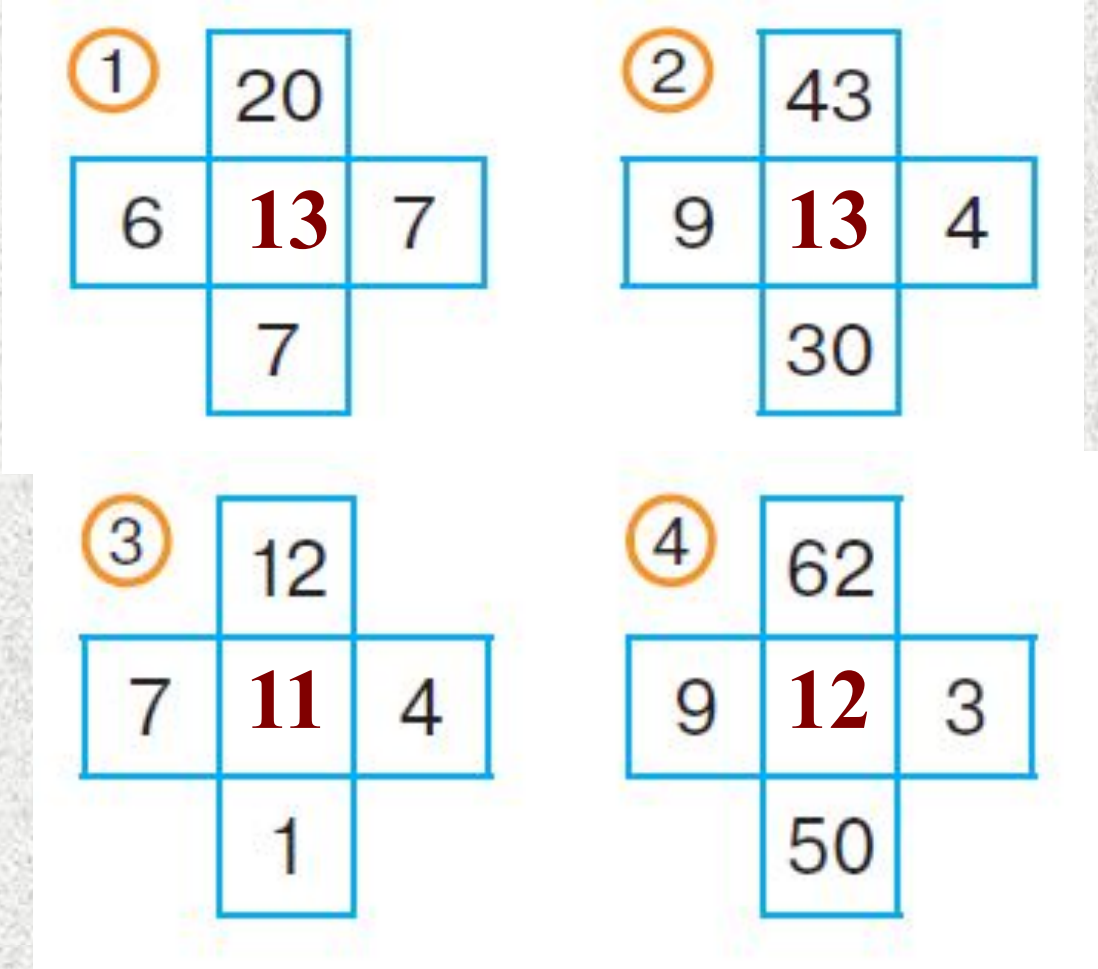

Объясни, что обозначает каждое число в выражении под рисунком

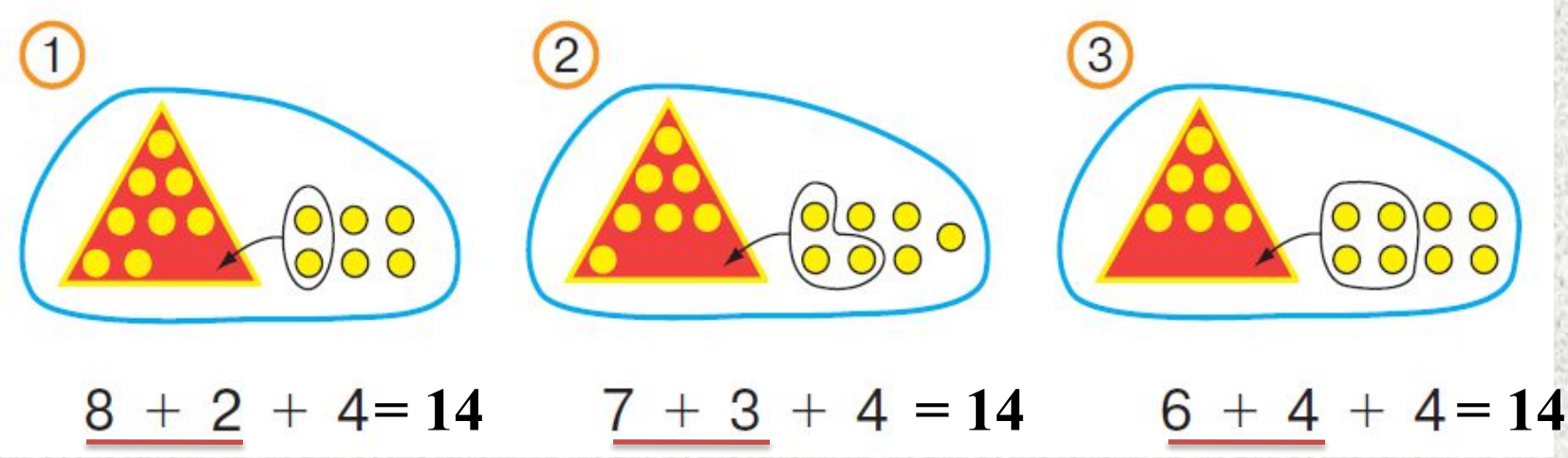

8 + 6 = 14 **7 + 7 = 14** **6 + 8 = 14**