Математический диктант. 1 класс

Петрова Ирина Александровна
МБОУ «СШ №11»
Г.Евпатория

Сколько предметов?

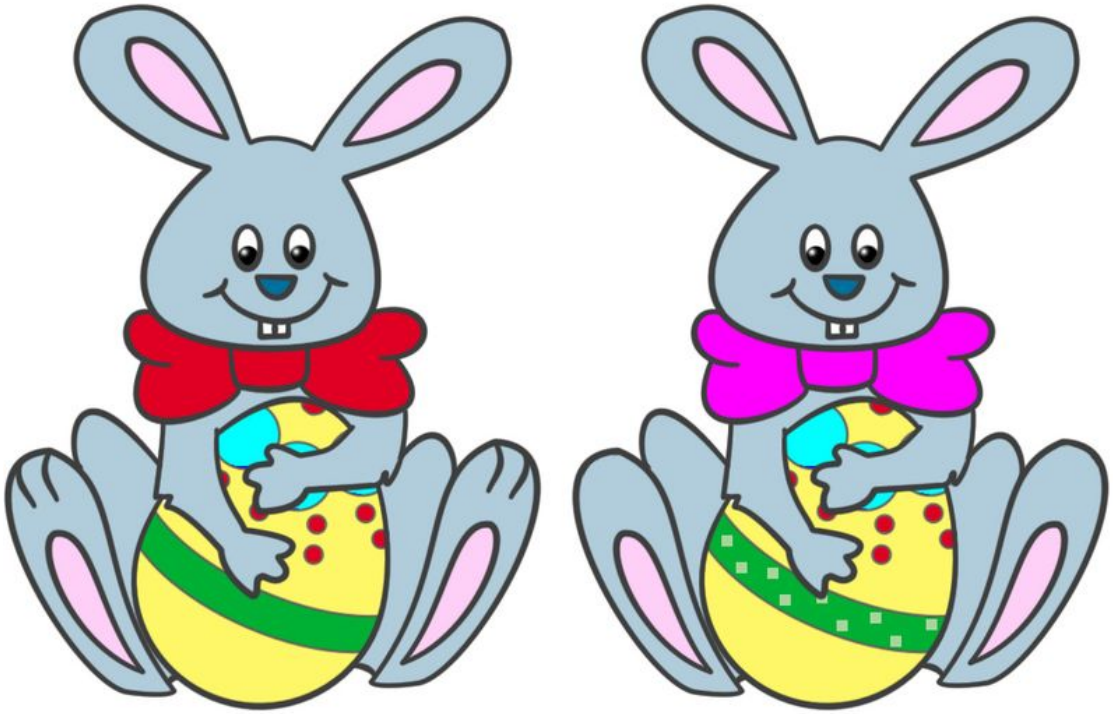

Сколько предметов?

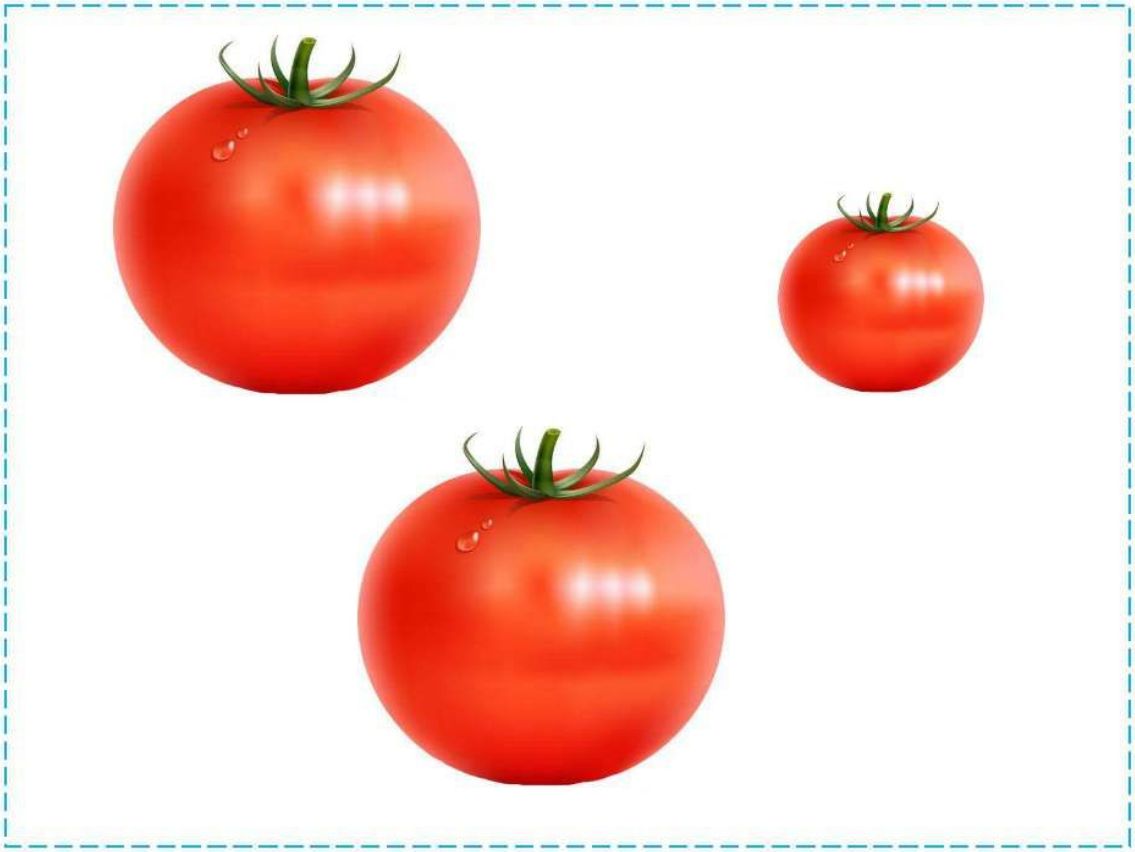

Каких фруктов больше? Напиши количество этих фруктов

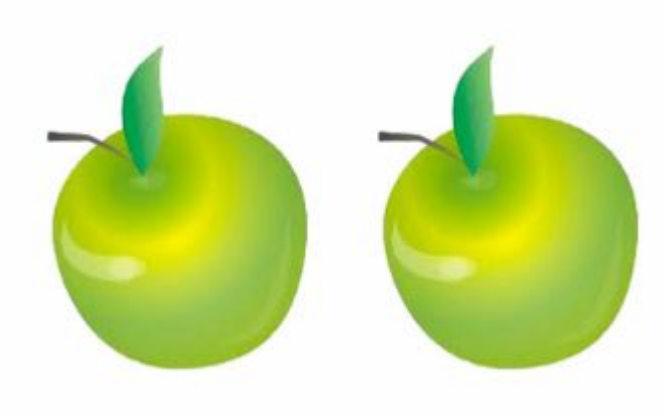

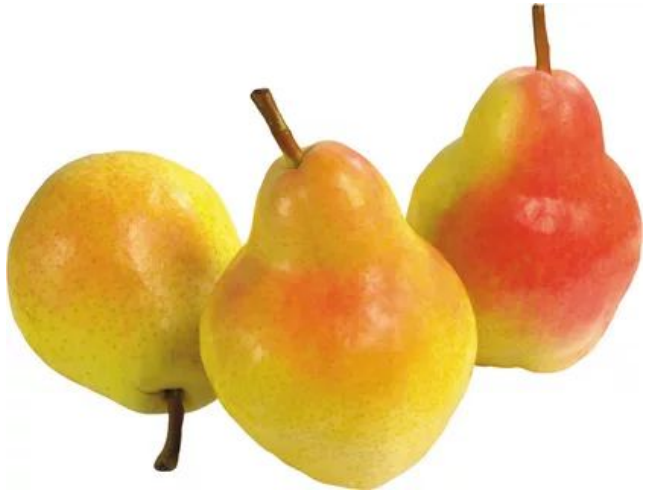

Каких фруктов меньше? Напиши количество этих фруктов.

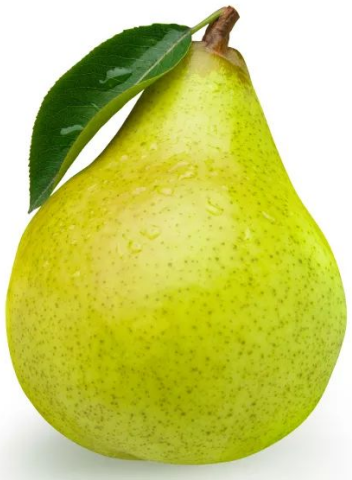

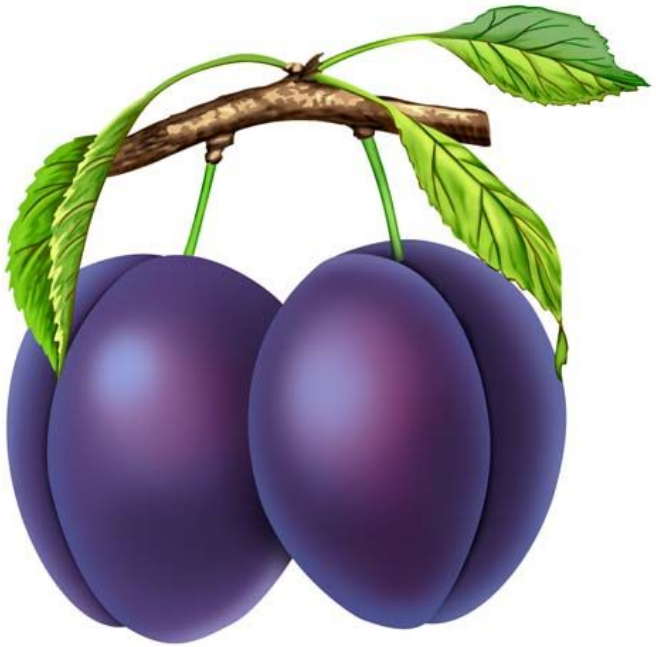

Сколько точек пересечения?

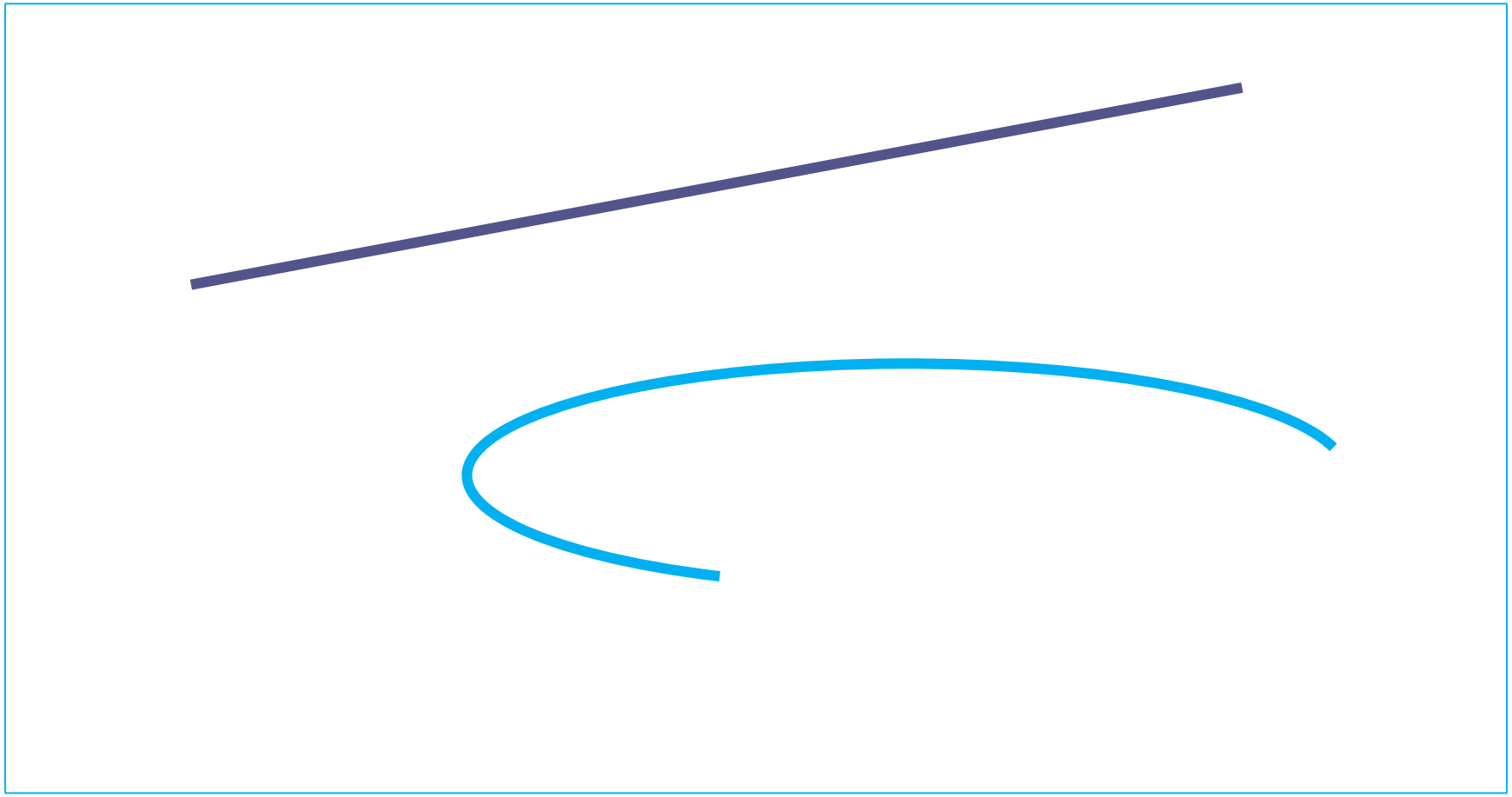

Сколько точек лежит на прямой?

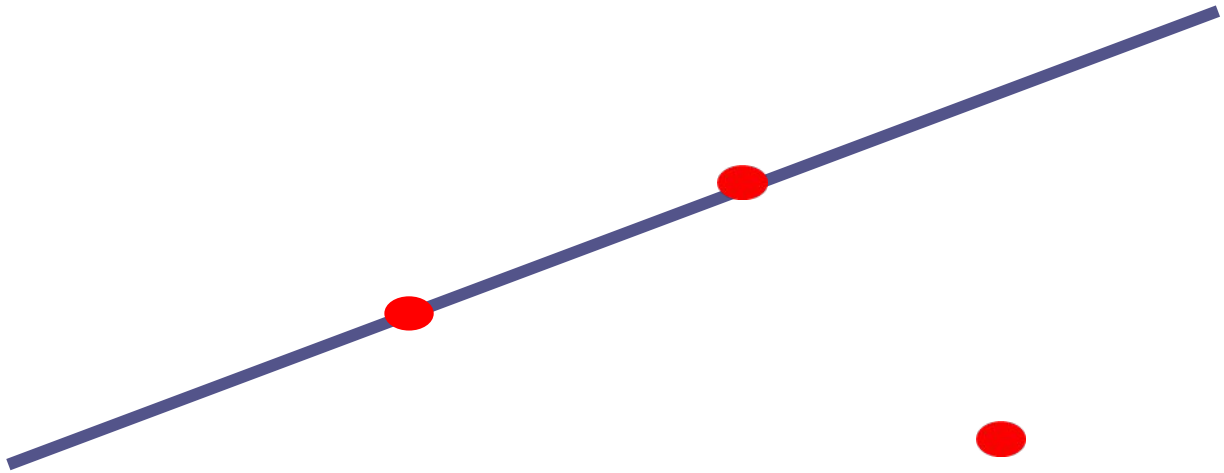

Сколько звеньев у ломаной линии?

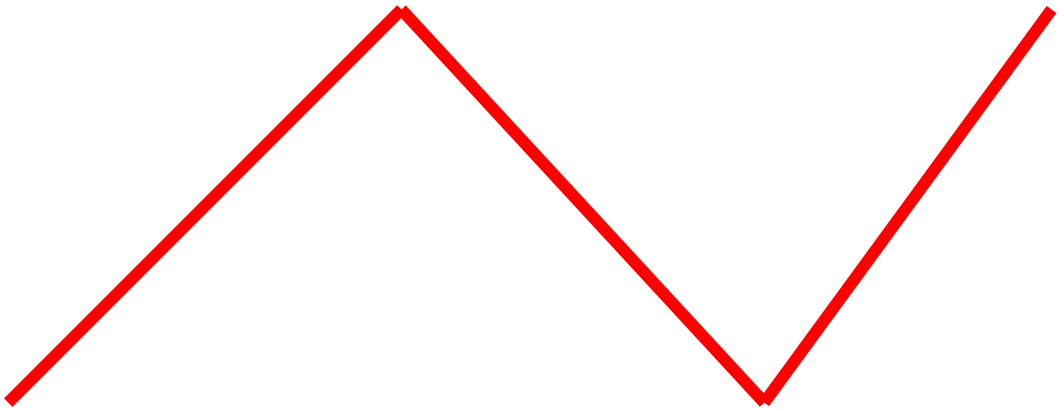

Проверка

2 3 3 1 0 2 3

Ресурсы:

- https://yandex.ru/images/search?text=картинка%20слива
- https://yandex.ru/images/search?text=картинка%20груша
- https://yandex.ru/images/search?text=картинка%20яблоко
- https://yandex.ru/images/search?text=картинка%20помидор