Вперёд к победе!

2.

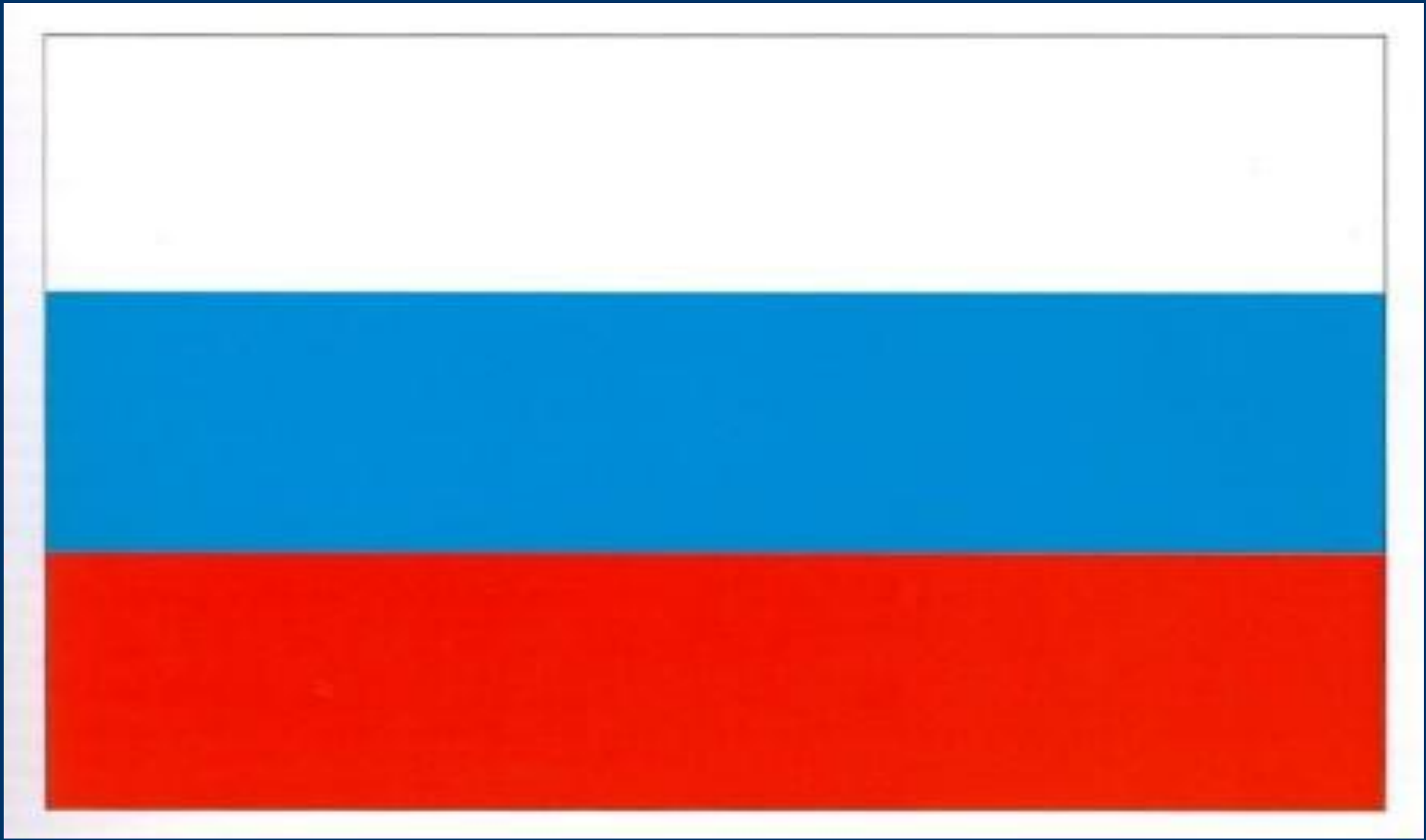

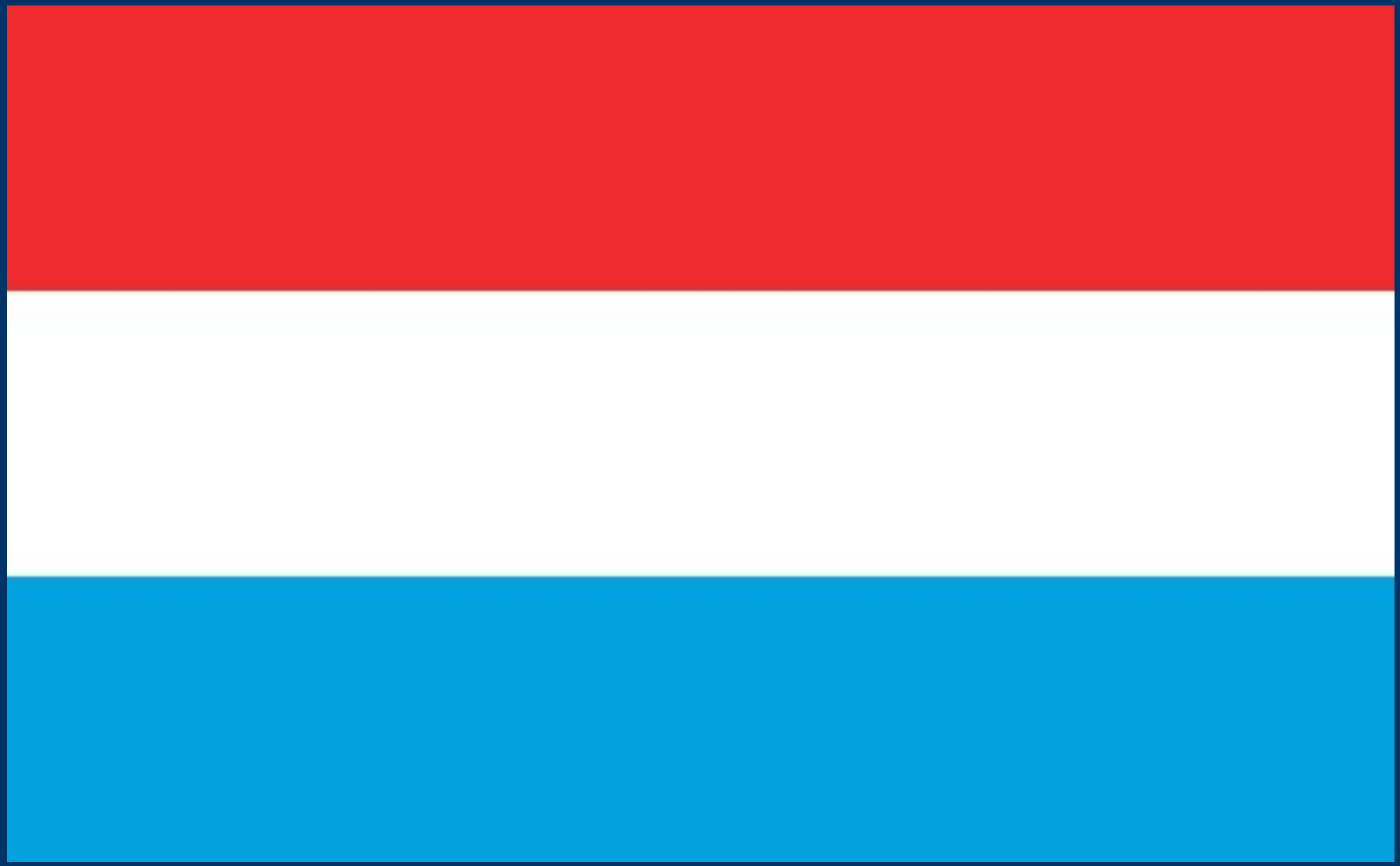

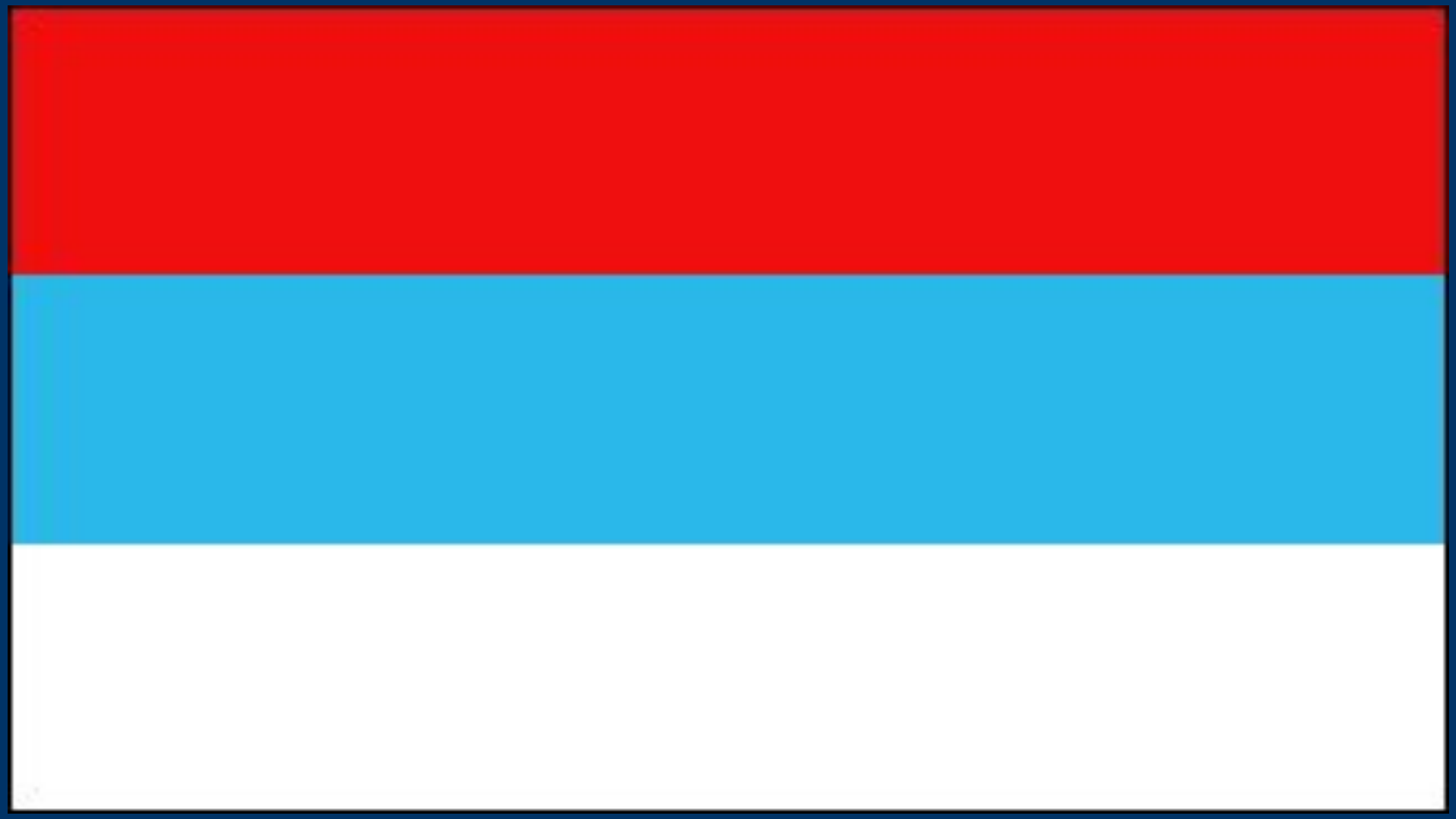

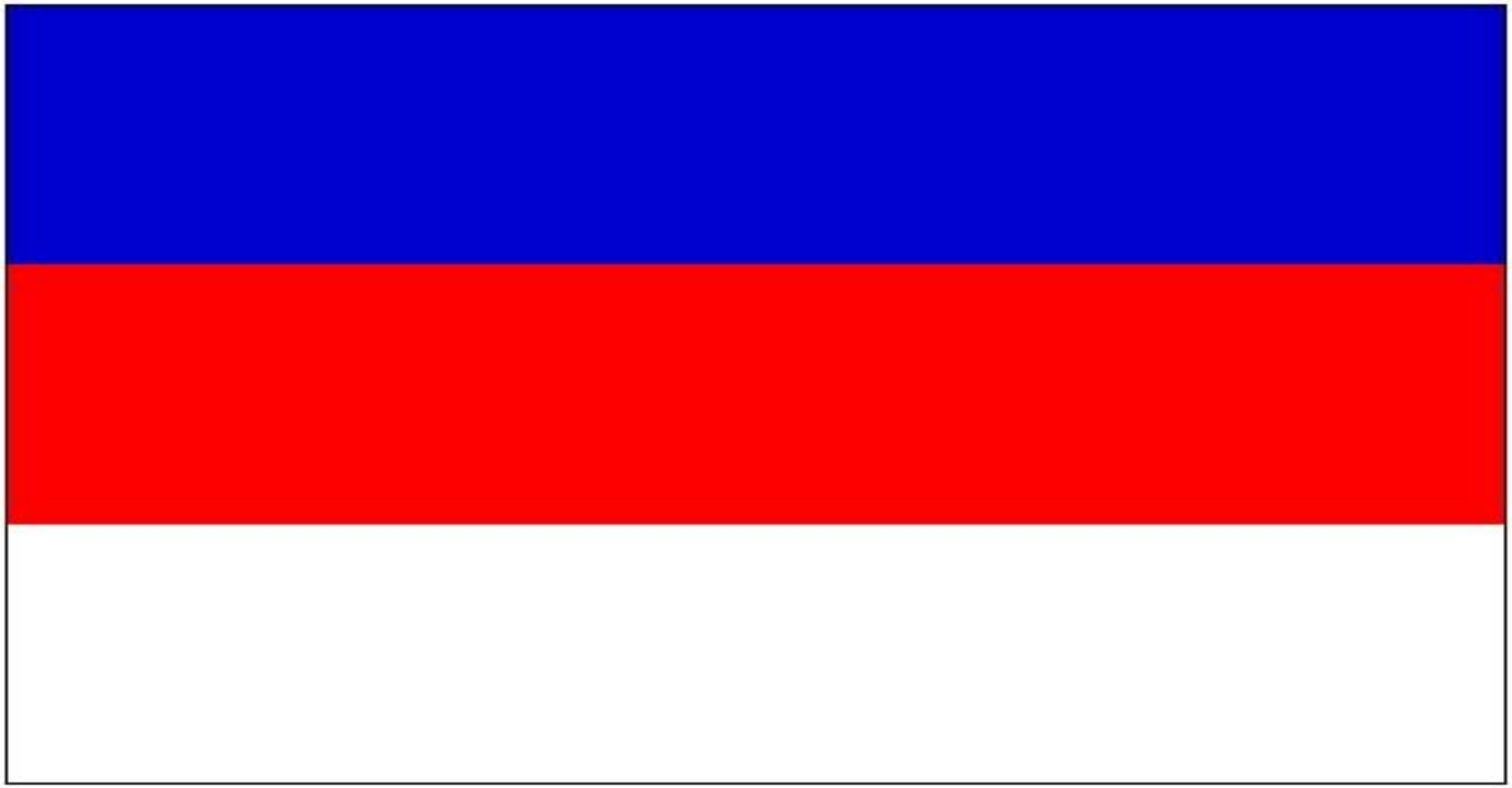

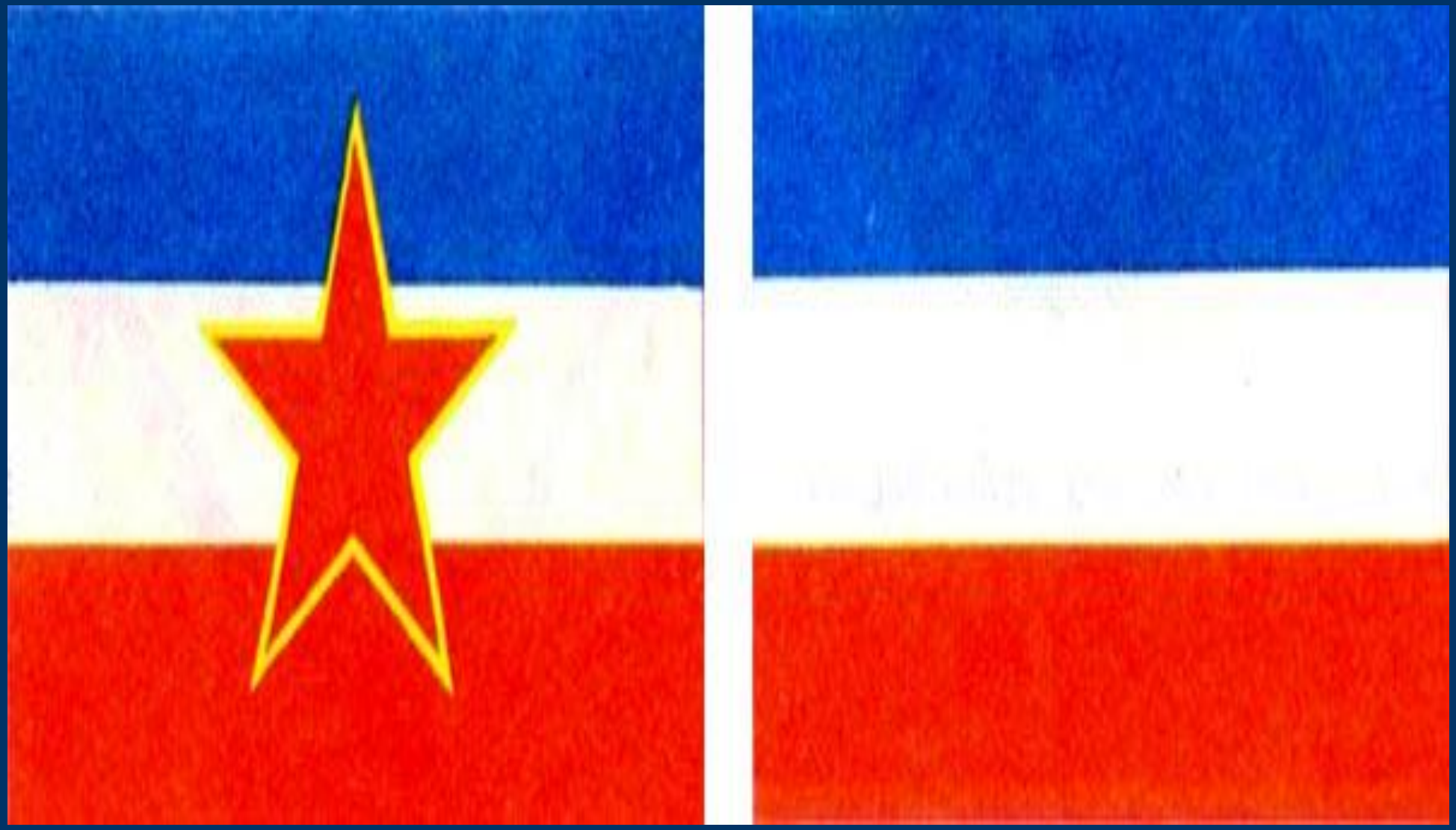

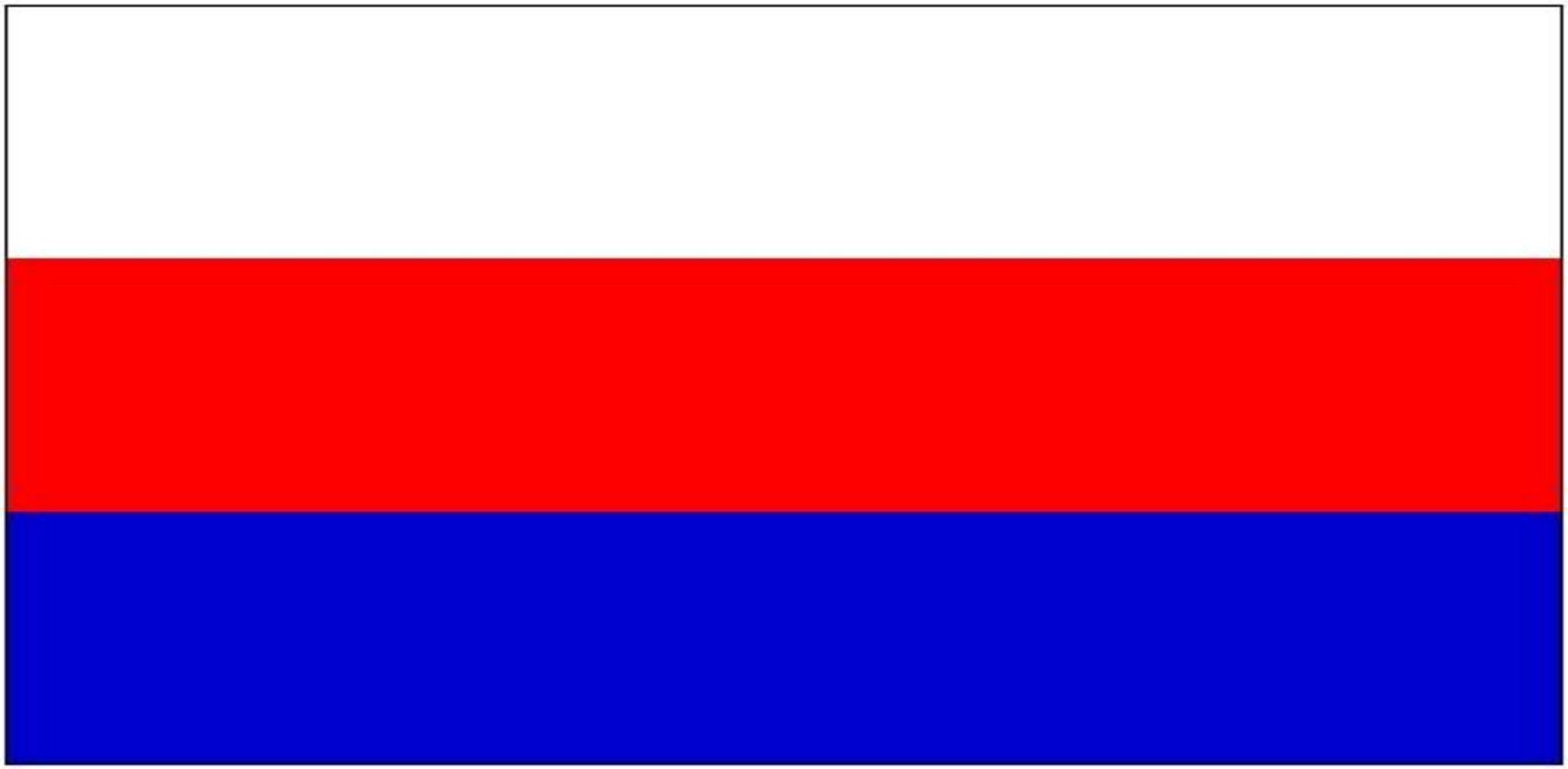

Укажи количество получившихся флажков, если на каждом из них по 3 полоски разного цвета: синяя, красная и белая и они отличаются друг от друга порядком расположения цветов.

а) 6; б) 3; в) 9; г) 5.

Б – С – К

К – Б – С

К – С – Б

С – К – Б

С – Б – К

Б – К – С

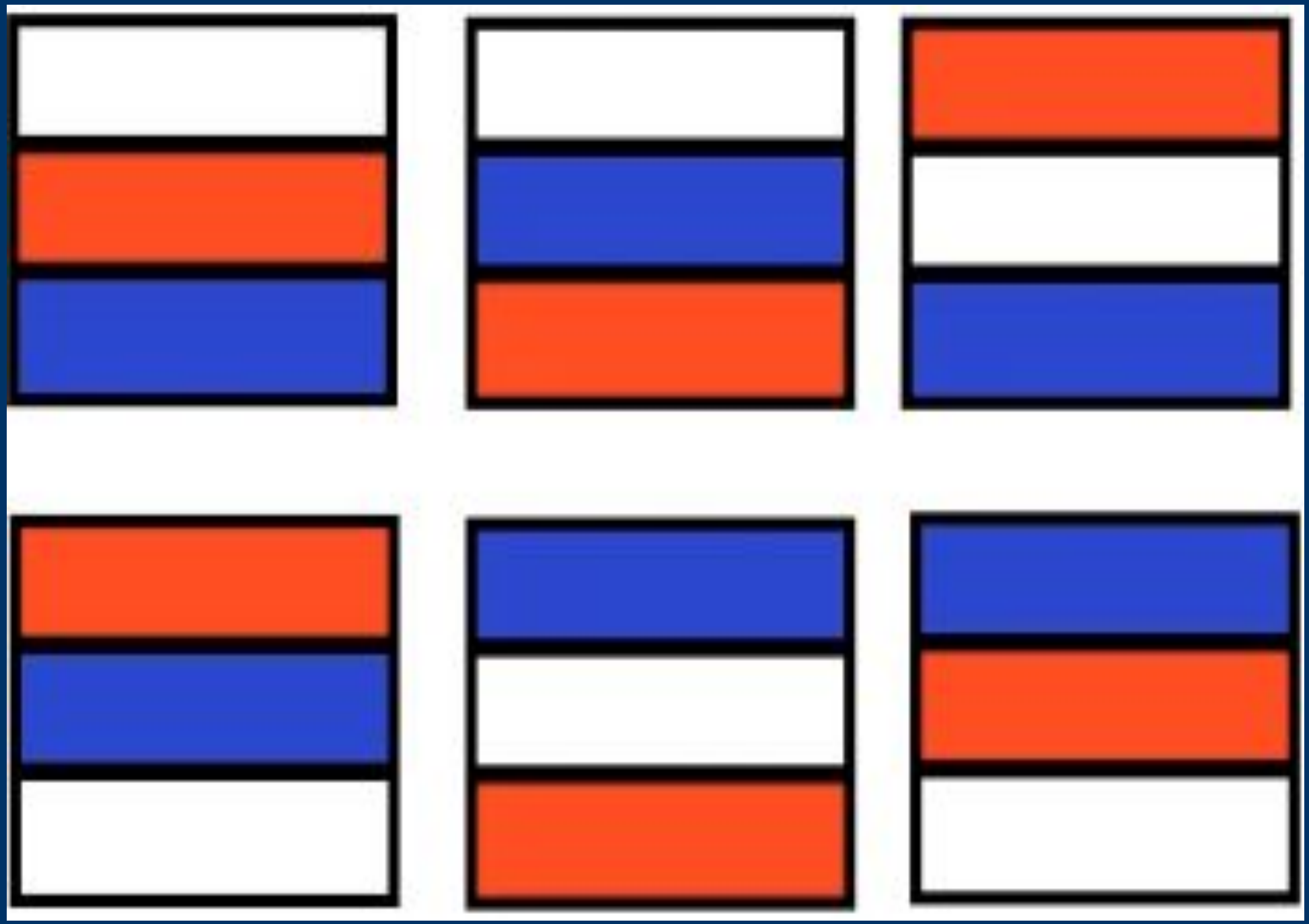

Укажи количество получившихся флажков, если на каждом из них по 3 полоски разного цвета: синяя, красная и белая и они отличаются друг от друга порядком расположения цветов.

а) **6;** б) 3; в) 9;

г) 5.