Сложение и вычитание в пределах 10

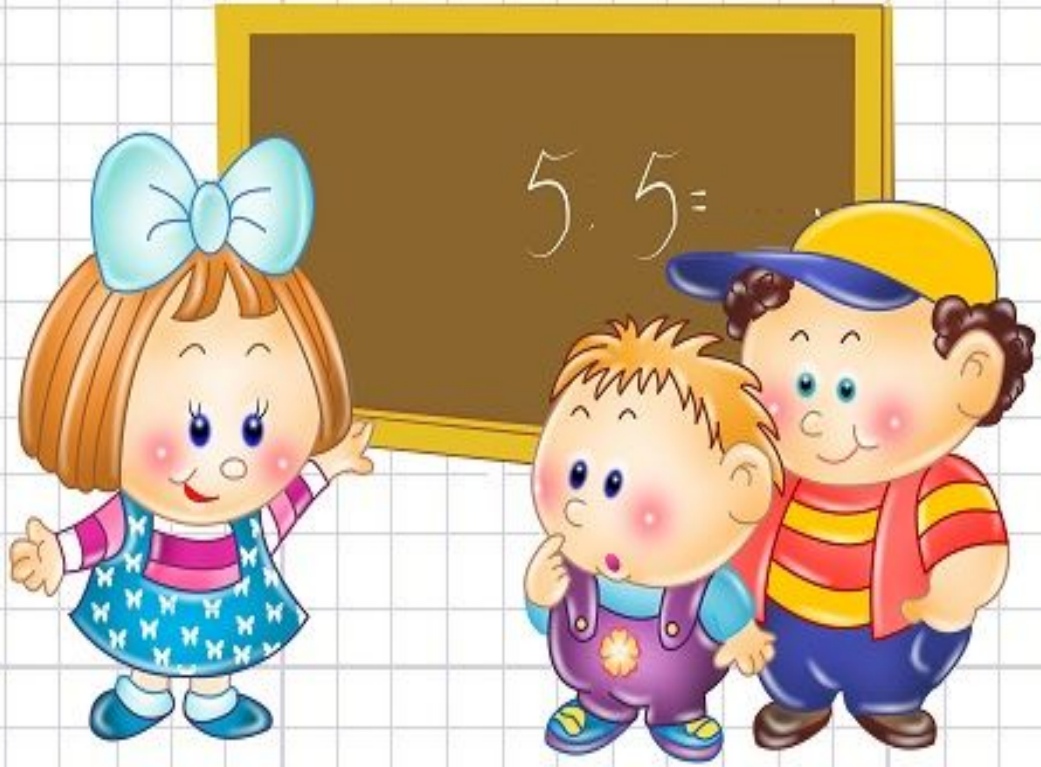

Приемы вычислений

1 **класс Моро**

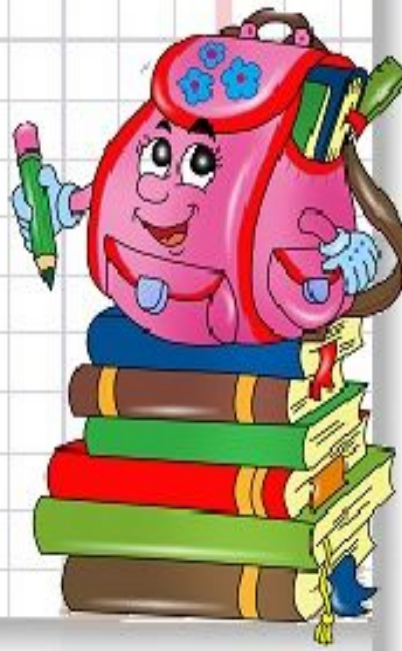

Разминка на смекалку

1.Мама купила 4 ленты красного и голубого цвета. Красных лент было больше, чем голубых. Сколько лент каждого цвета купила мама? (3 крас

2.На березе сидели две вороны и смотрели в разные стороны.

– У тебя, – говорит первая ворона, – лапки в грязи.

– А у тебя, – отвечает вторая, – клюв в земле.

– Как же так? Смотрят в разные стороны, а друг друга видят?

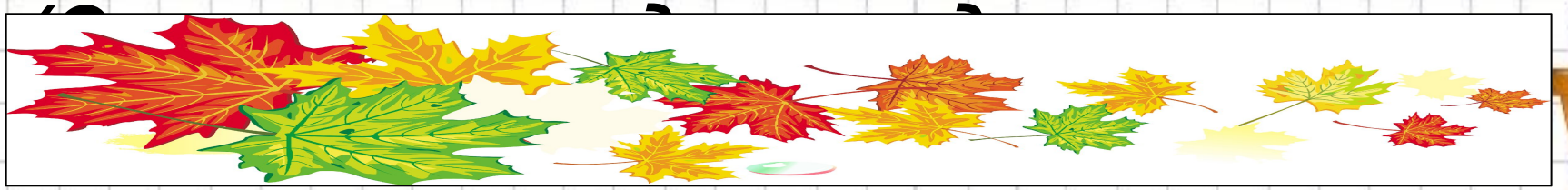

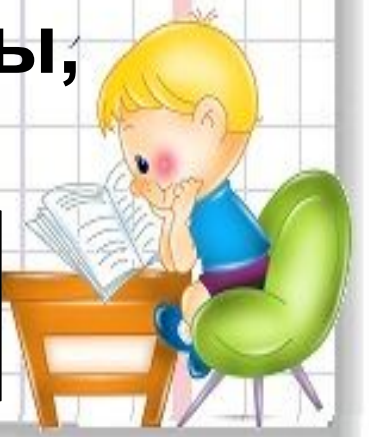

Измерь длину отрезков и сравни длины

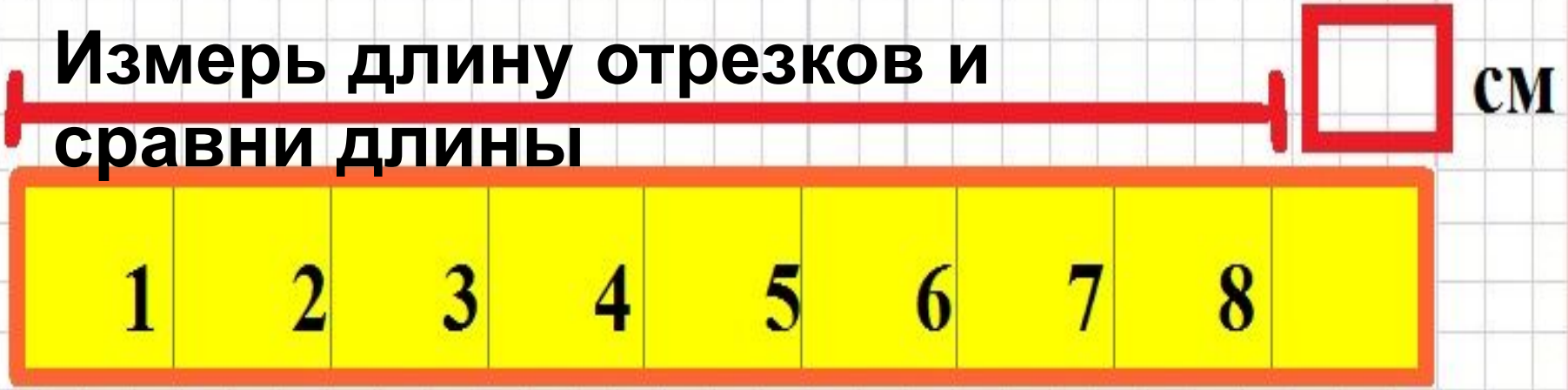

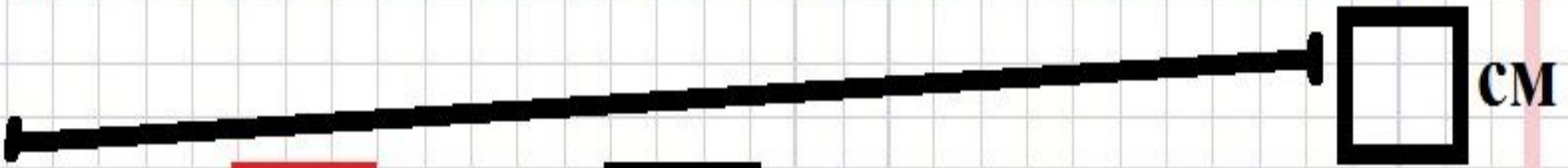

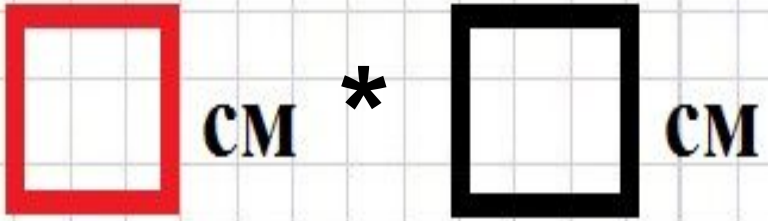

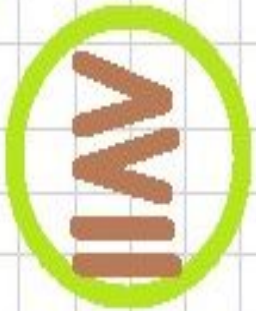

10-1*8 **4+1*5** **1+0*0**

7+1*9 **7-1*6** **2-0*0**

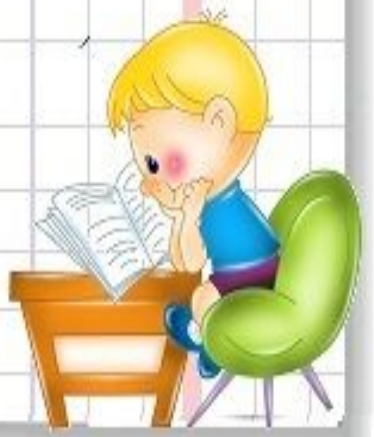

Какие фигуры пропущены?

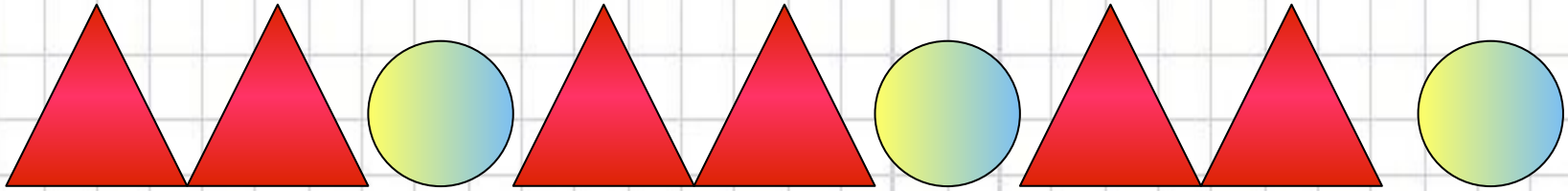

Найди ответ в конце цепочки

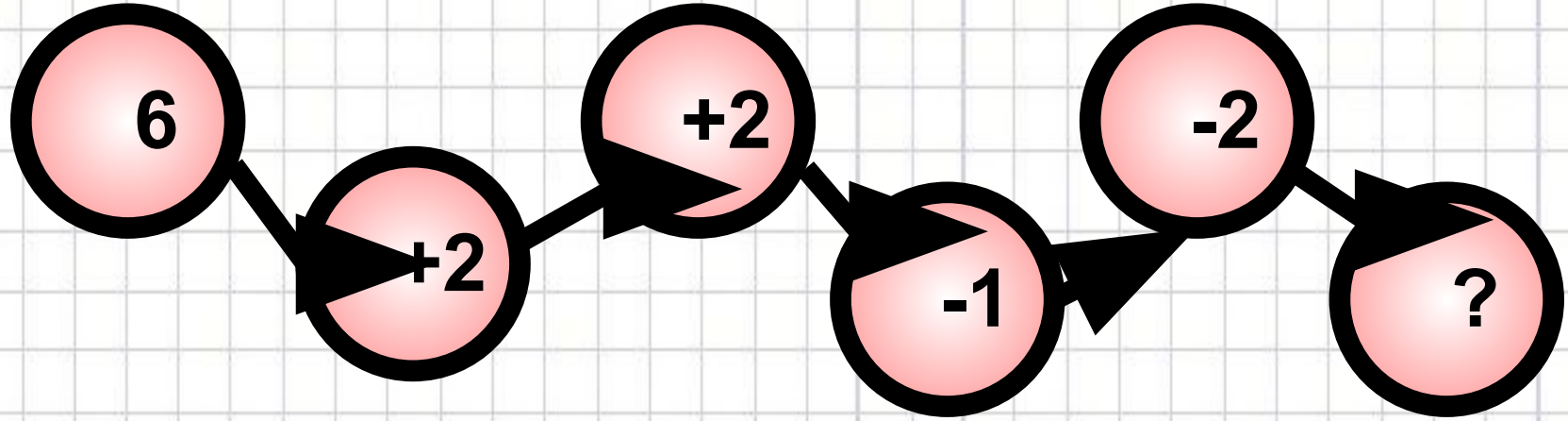

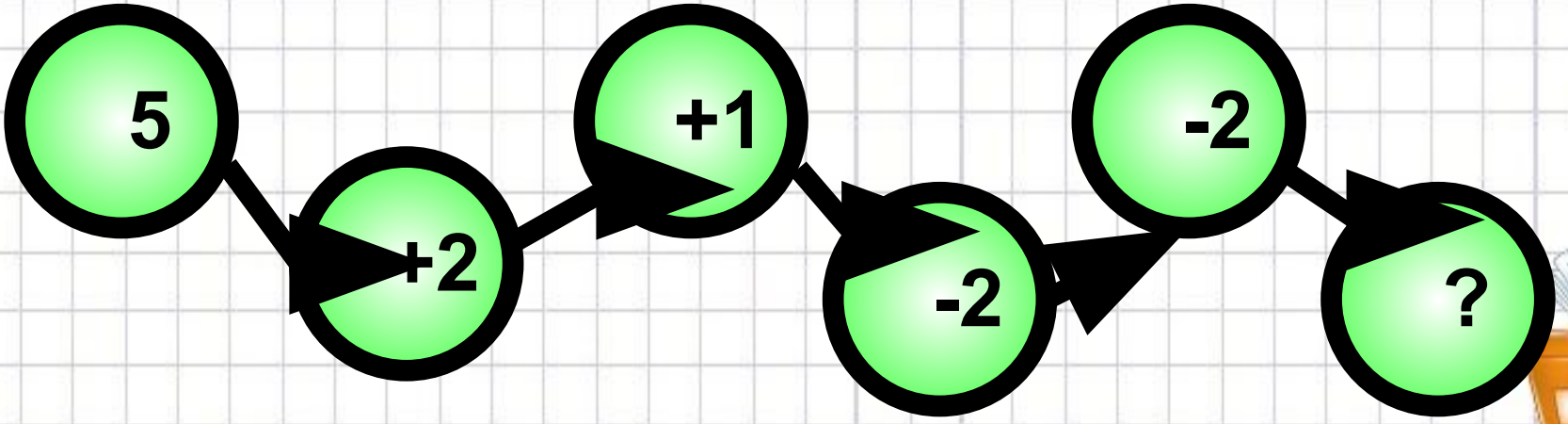

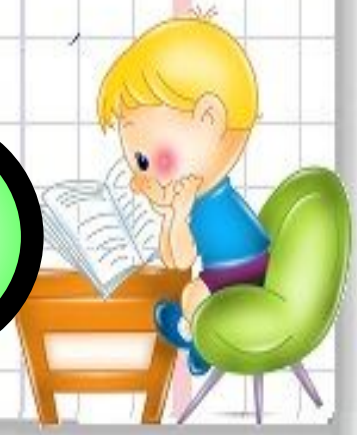

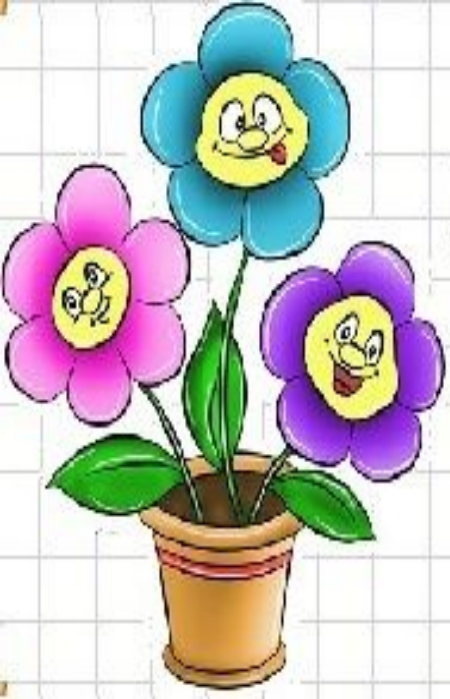

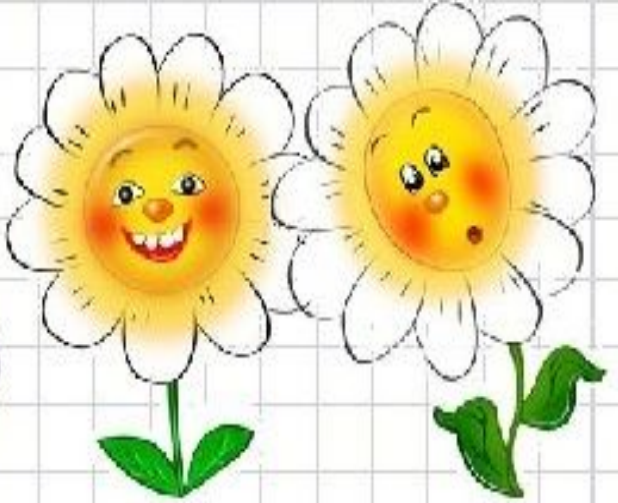

□ + □ = □

□ - □ = □

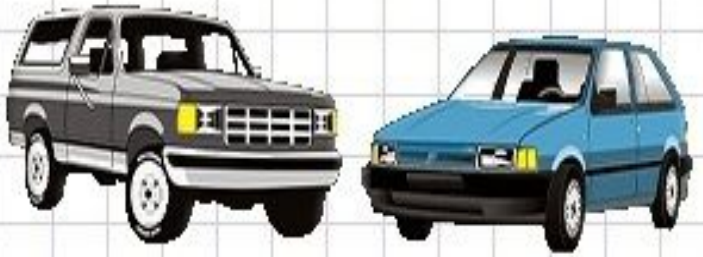

□ - □ = □

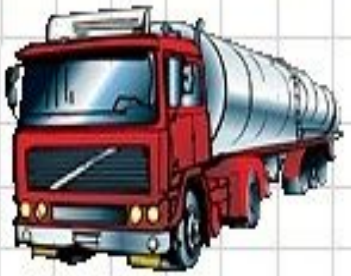

□ + □ = □

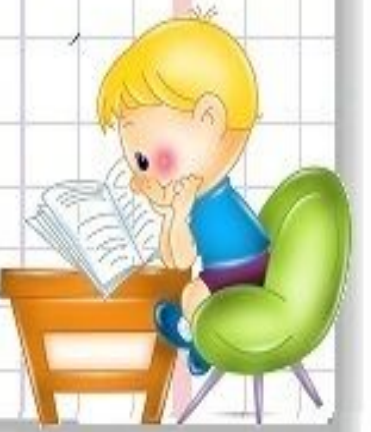

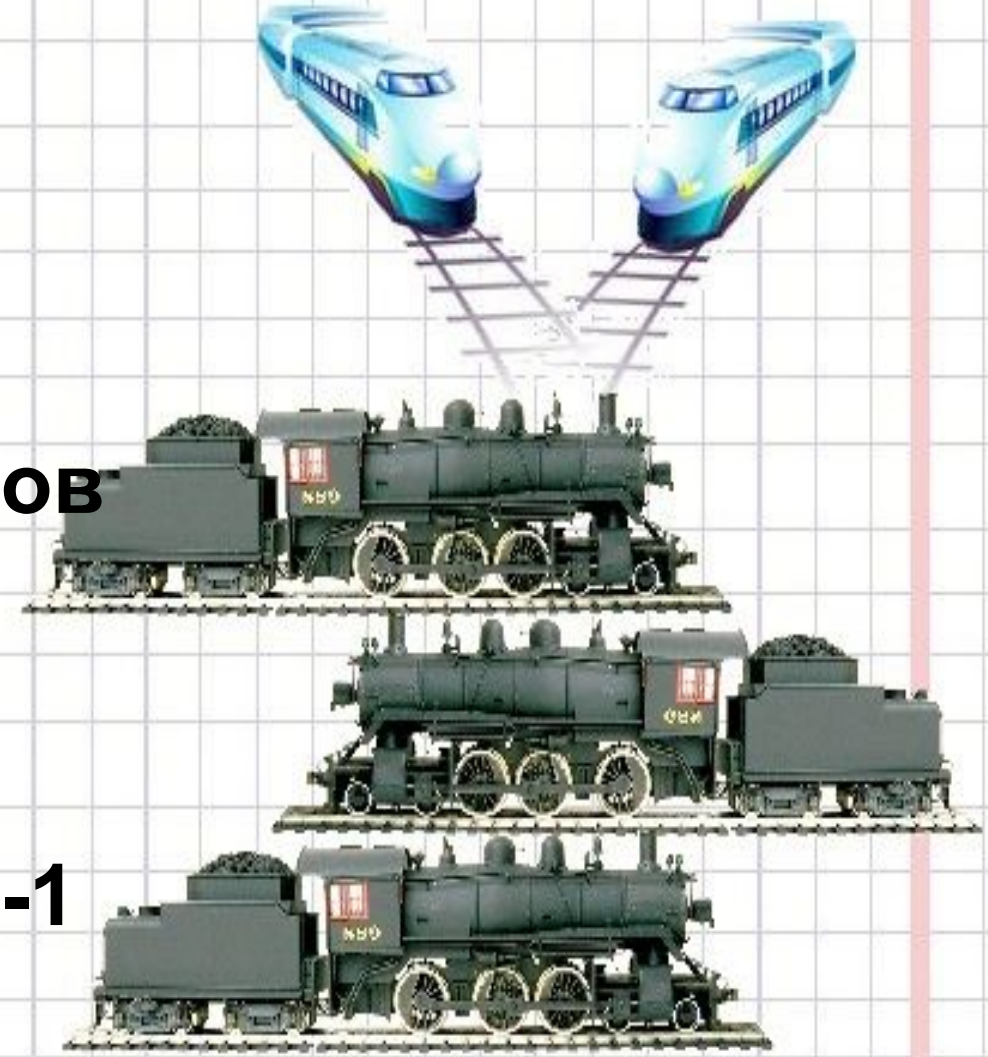

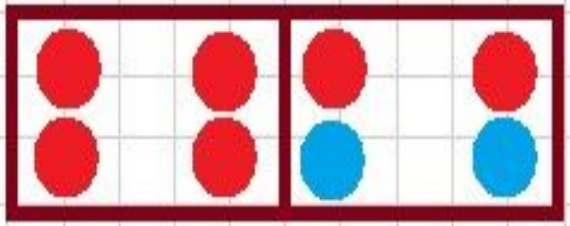

Пока Миша с мамой ждали свой поезд, прошло 3 товарных поезда и 2 скорых. Сколько всего поездов прошло?

8-

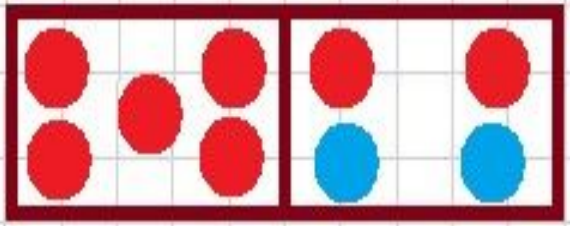

2 8-1-1

9-2 9-1-1

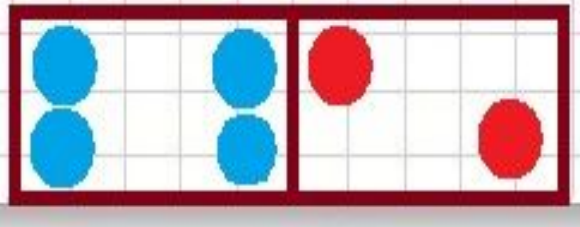

4+2 4+1+1

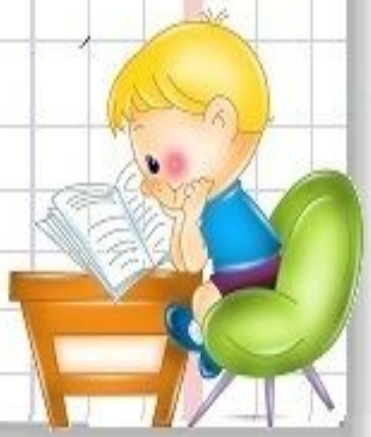

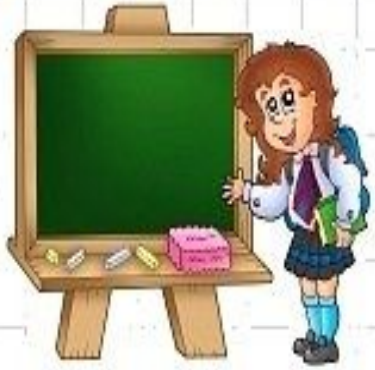

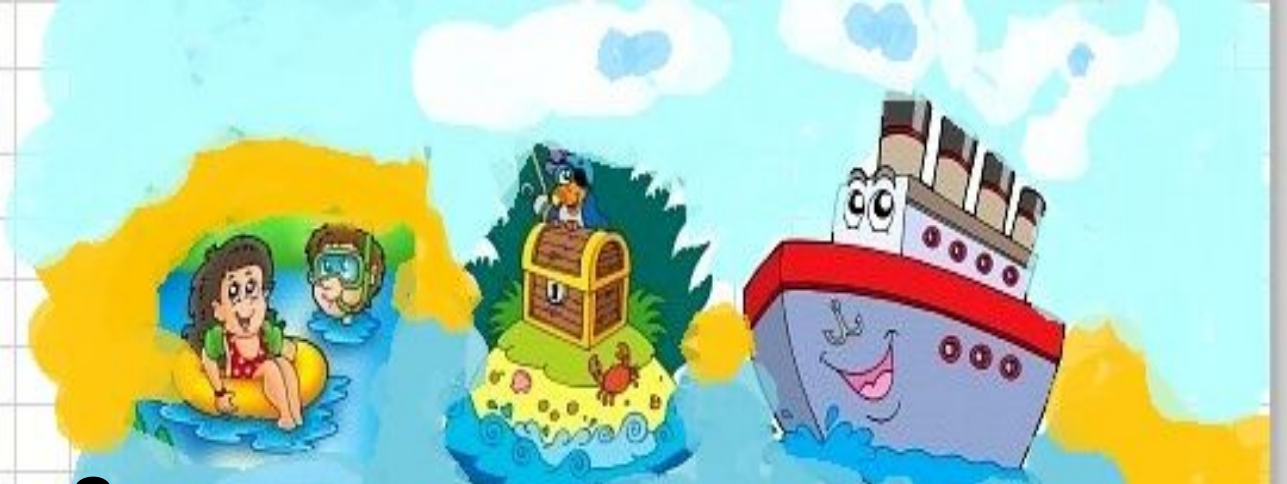

В пруду купались 2 взрослых человека и двое детей. Сколько всего людей купалось в пруду?

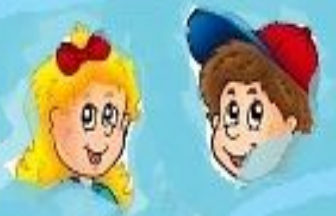

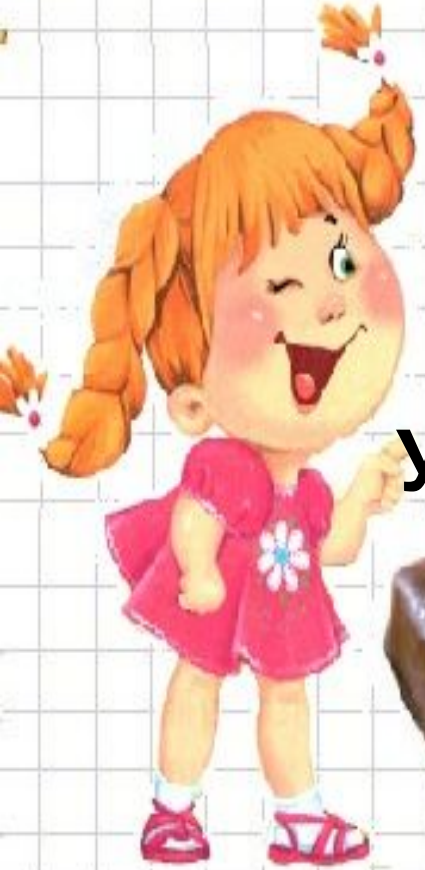

У Вали было

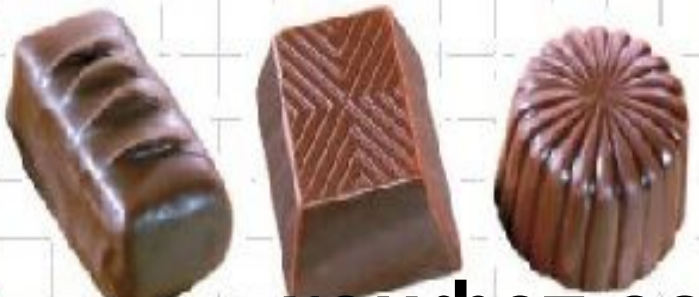

Она съела 2 конфеты. Сколько конфет осталось у Вали?

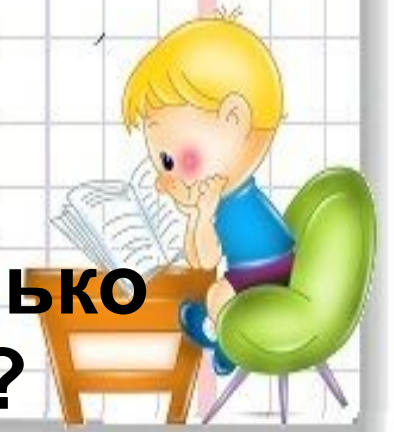

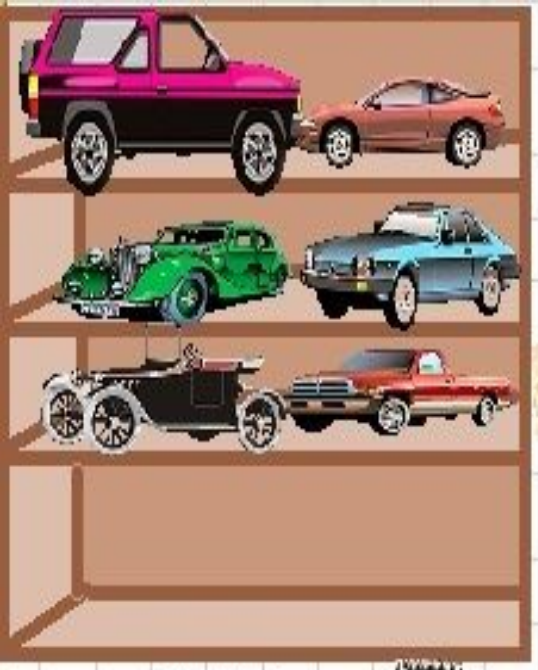

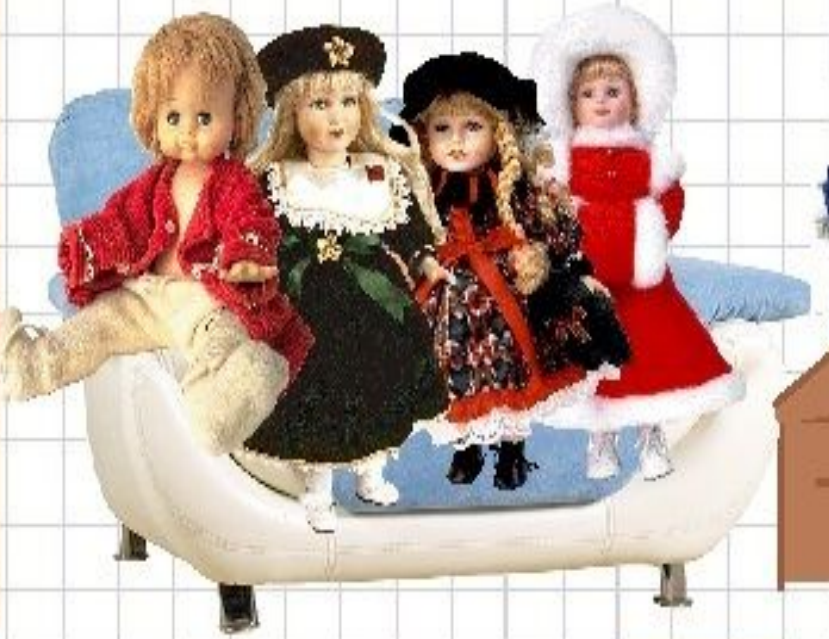

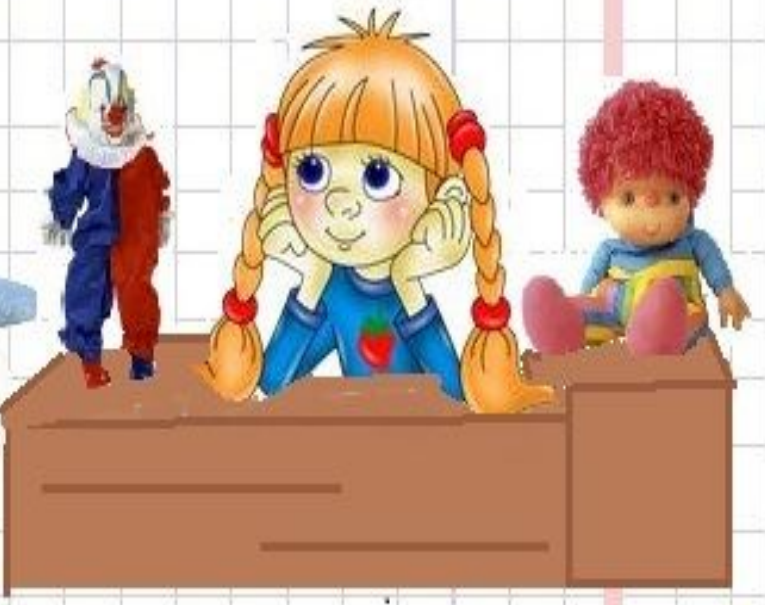

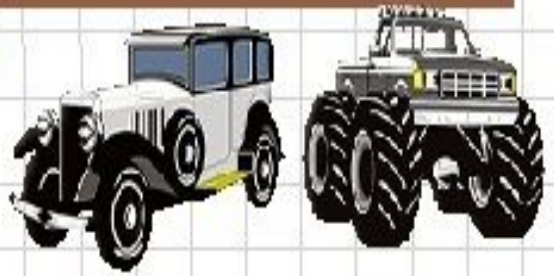

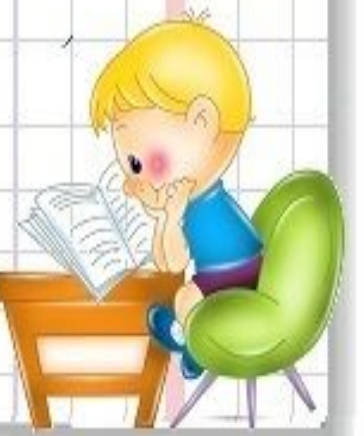

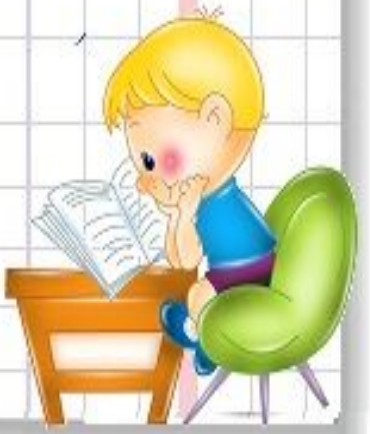

$\square - 2$ $\square + 2$

6-1-1 6+1+1