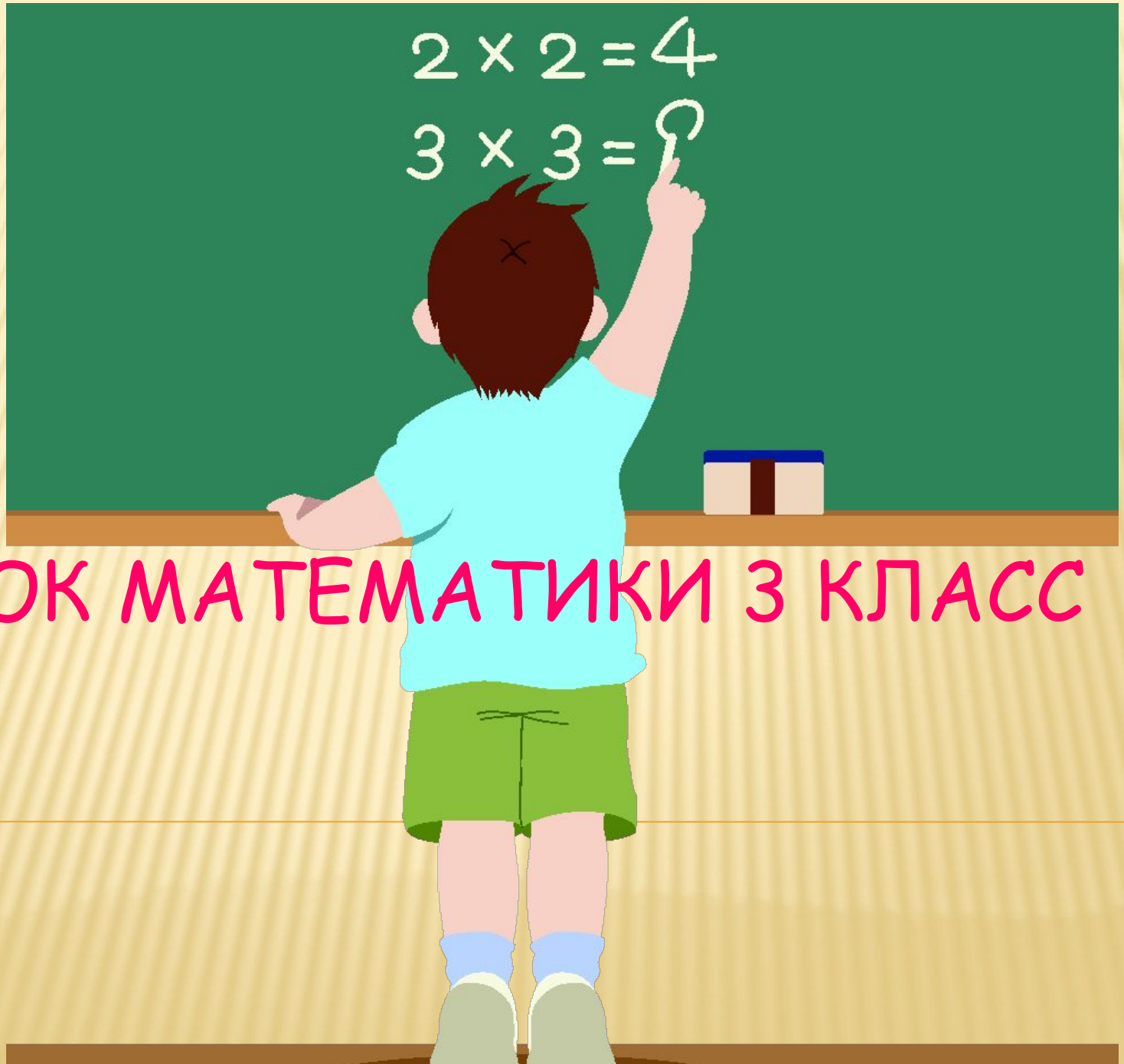

УРОК МАТЕМАТИКИ 3 КЛАСС

ТЕМА: Закрепление изученного.

Цель: ***обобщить имеющиеся*** у ***учащихся знания, умения и навыки.***

Задачи урока: ***отработать изученные вычислительные приемы,***

закрепить умение их использовать в измененных условиях;

развивать внимание, память и логическое мышление;

ВЫЧИСЛИ И УЗНАЙ СКАЗКУ.

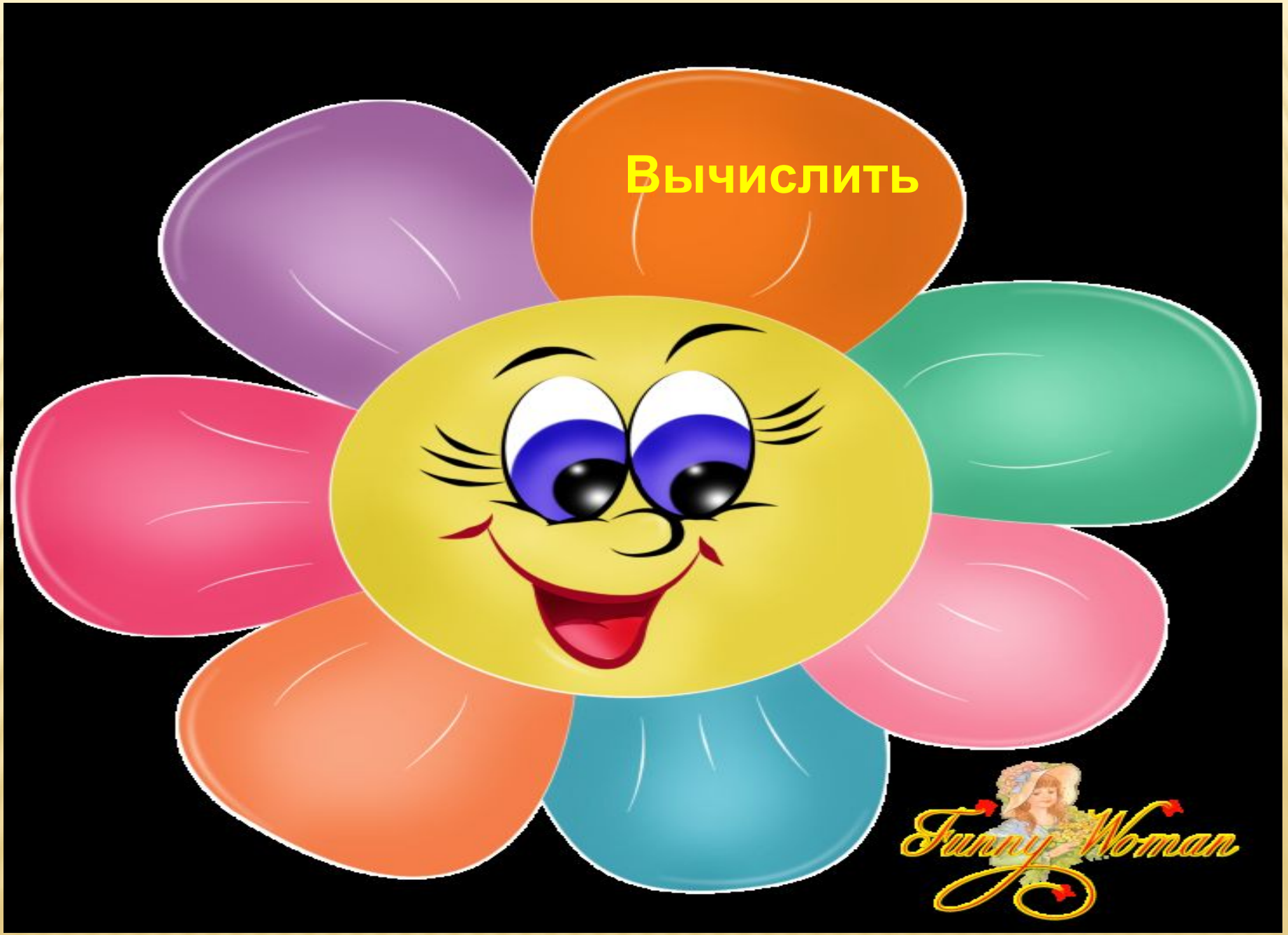

К	20 *3	60	С	6 * 8	48	Ц	30 : 5	6
И	70 - 2	68	Е	40 - 7	33	У	27 -13	14
Т	40 : 5	8	В	7 * 7	4	М	80 - 6	74

6	49	33	8	68	60

48		33		74		68		6		49		33		8		68		60					
		Е				И		Ц		В		Е		Т		И		К					

Вычислить
Funny Woman

1вариант

837 – 254

500 - 185

283 - 136

2 вариант

632 – 341

700 - 374

26- 253

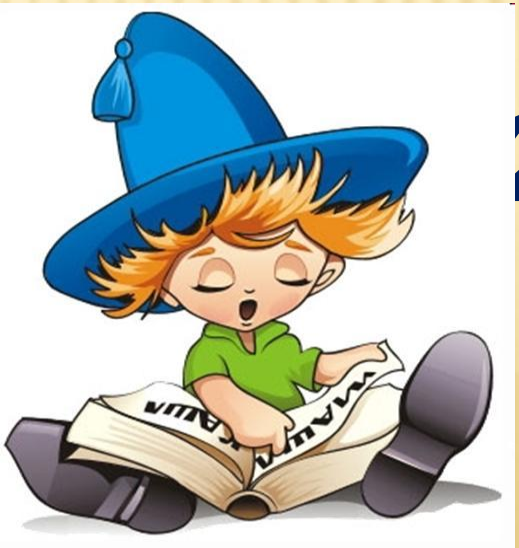

Проверка

1 вариант	2 вариант
583	291
315	326
147	273

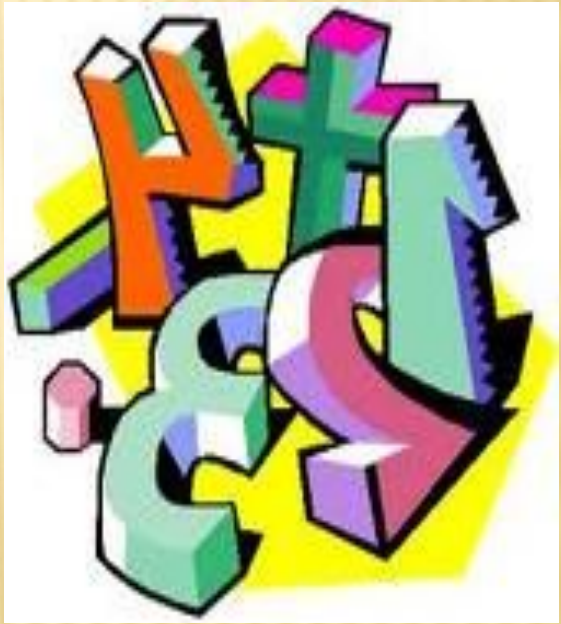

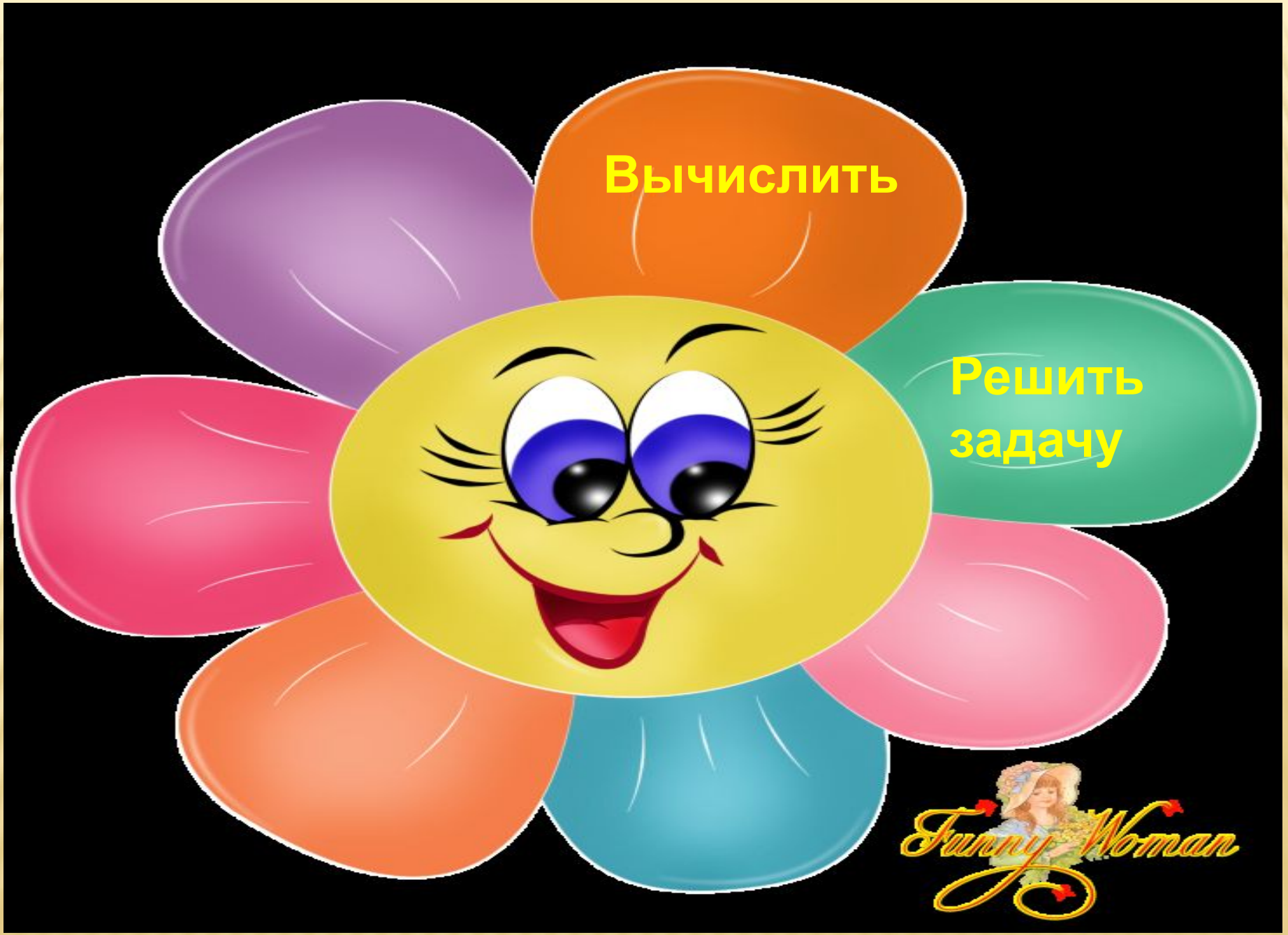
Вычислить
Решить задачу
Funny Woman

Задача.

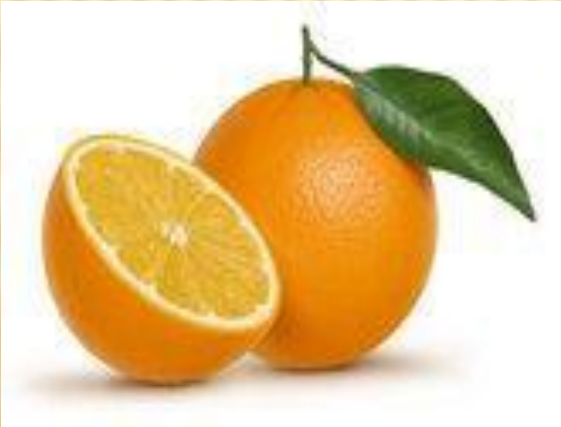

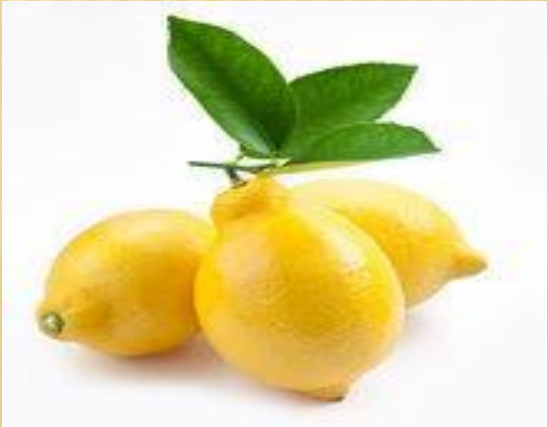

В пакете лежат апельсин и лимон. Масса апельсина 245г, а лимон на 65г меньше. Чему равна масса пакета с фруктами?

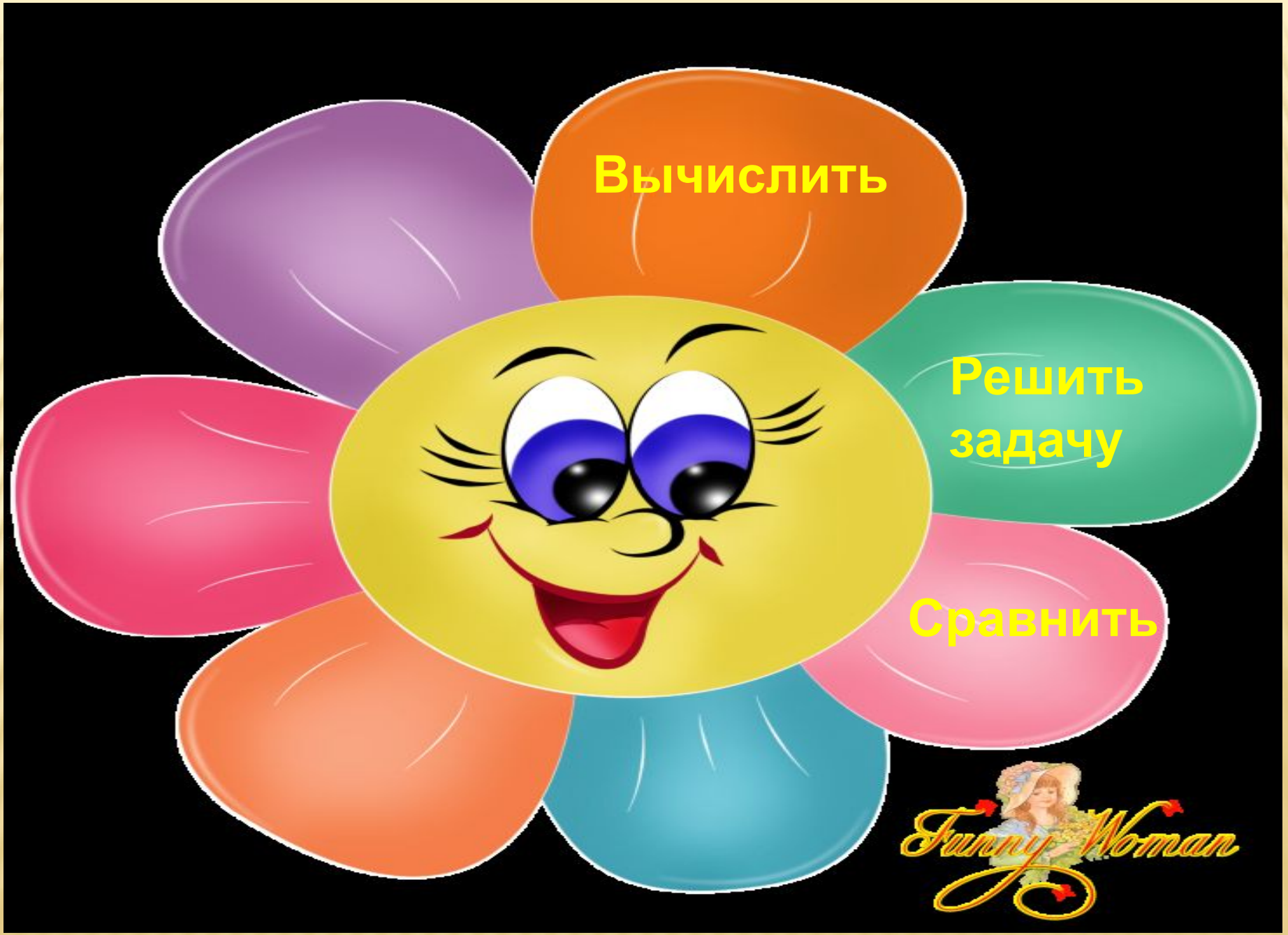
Вычислить
Решить задачу
Сравнить
Funny Woman

Сравнить

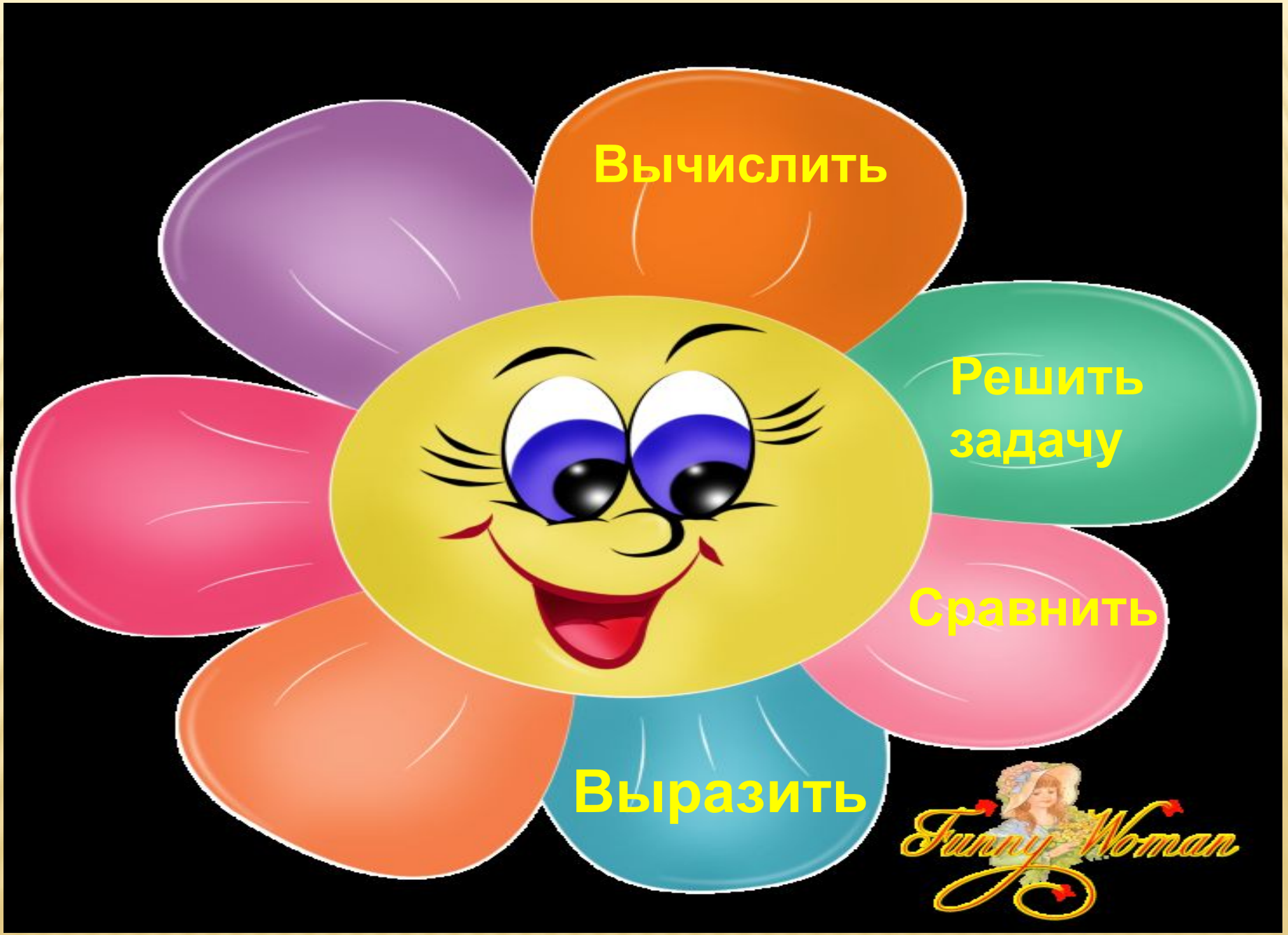

345 – 26 > 345 – 62

385 + 170 < 385 + 270

961 – 451 < 742 – 451

178 + 12 < 188 +12

Вычислить
Решить задачу
Сравнить
Выразить
Funny Woman

Выразить

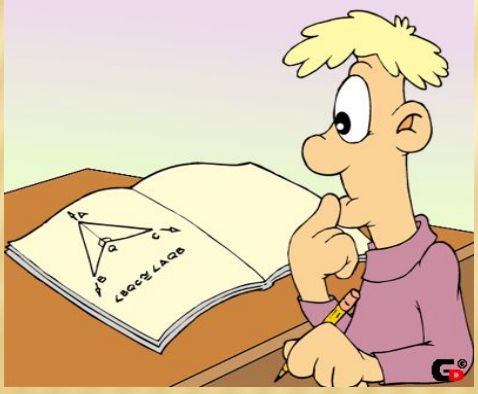

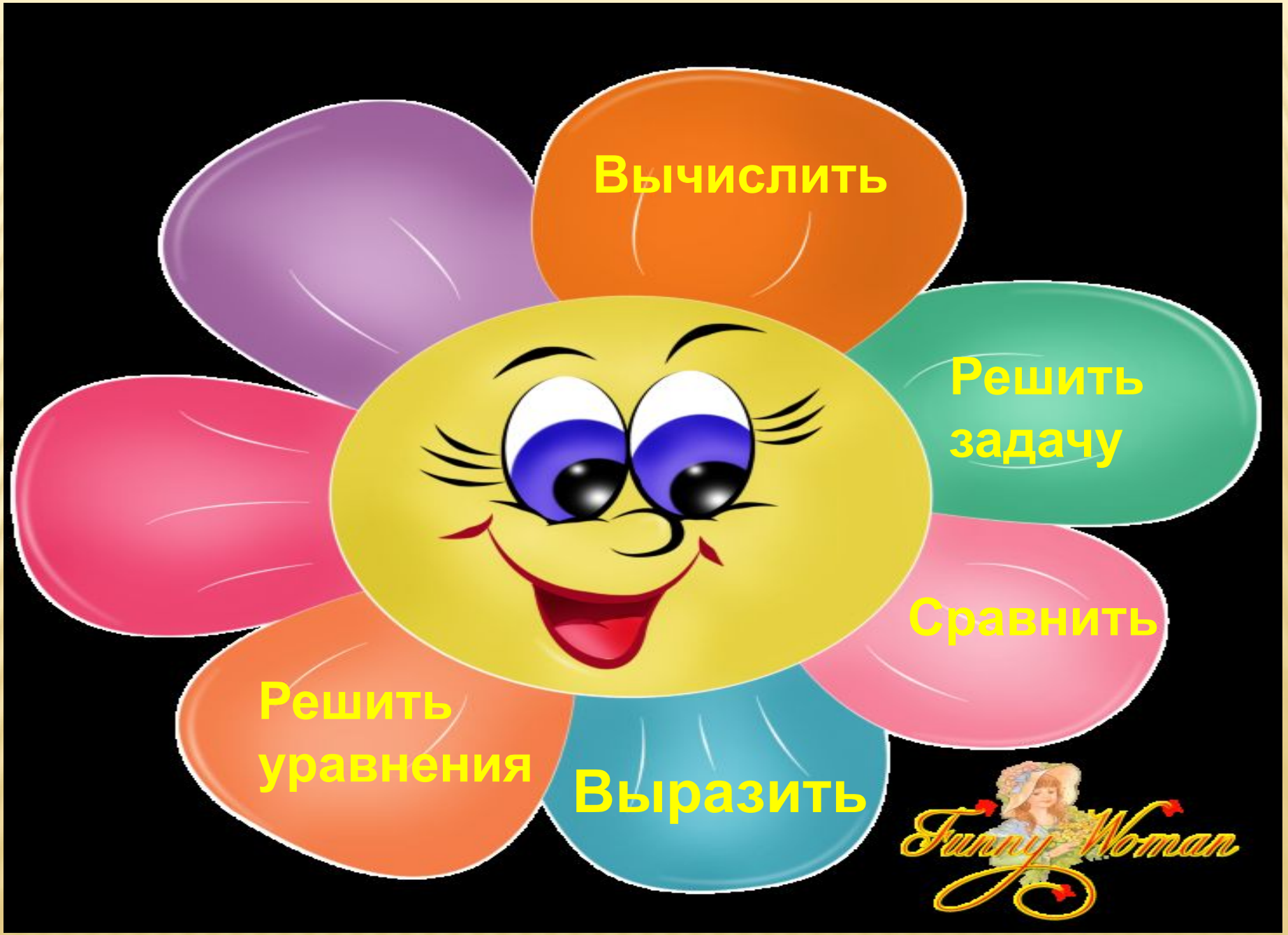

5 м 75 см = … см

800 см = …м

6 дм 8см = … см

9см 2 мм = …мм

Вычислить
Решить задачу
Сравнить
Выразить
Решить уравнения
Funny Woman

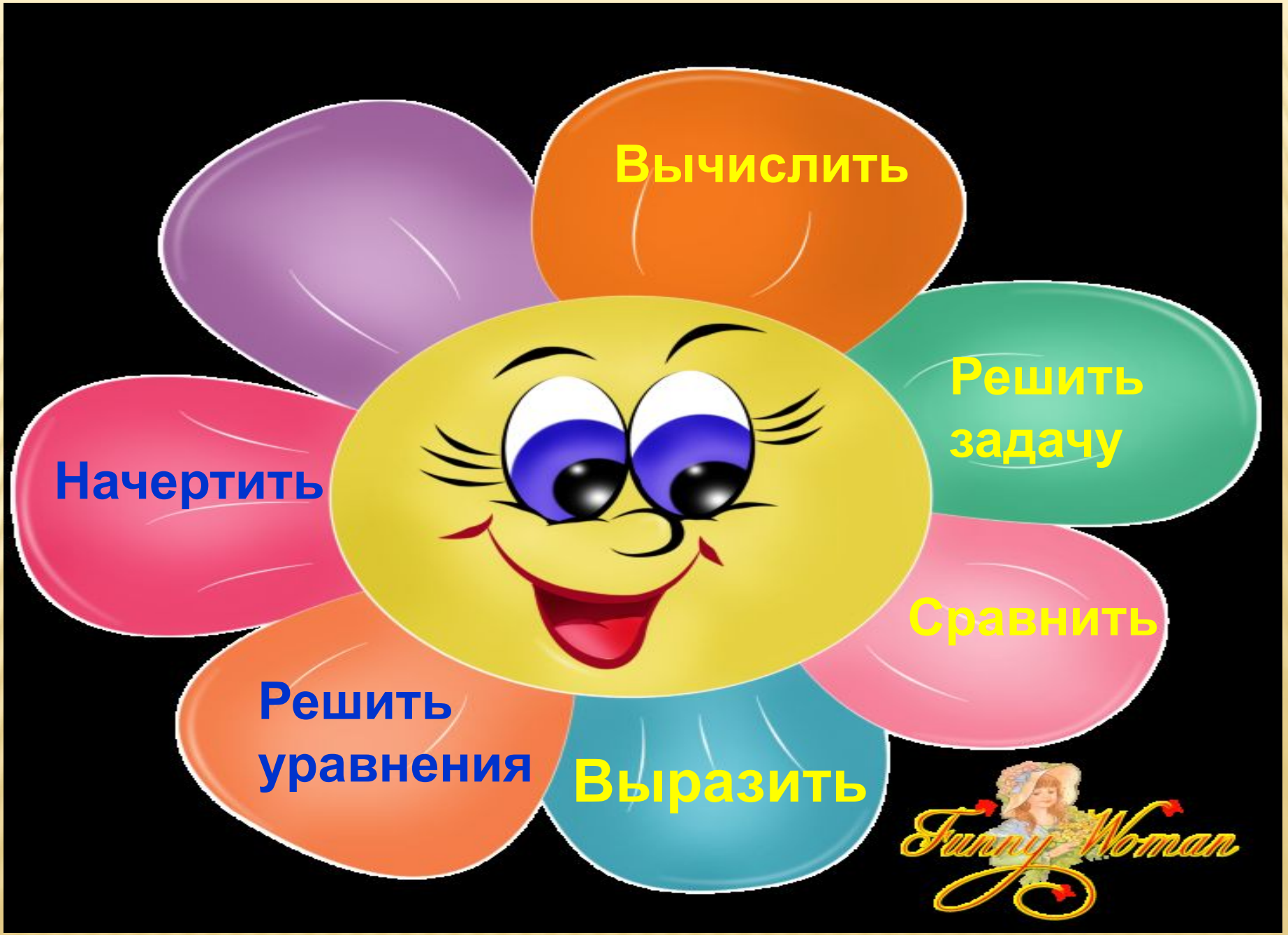
Вычислить
Решить задачу
Сравнить
Выразить
Решить уравнения
Начертить
Funny Woman

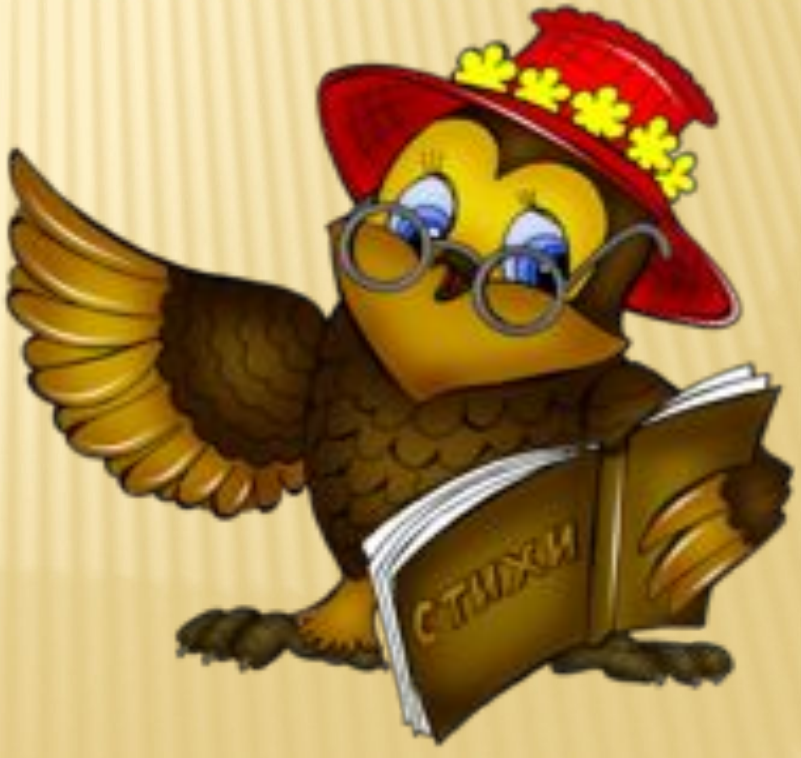

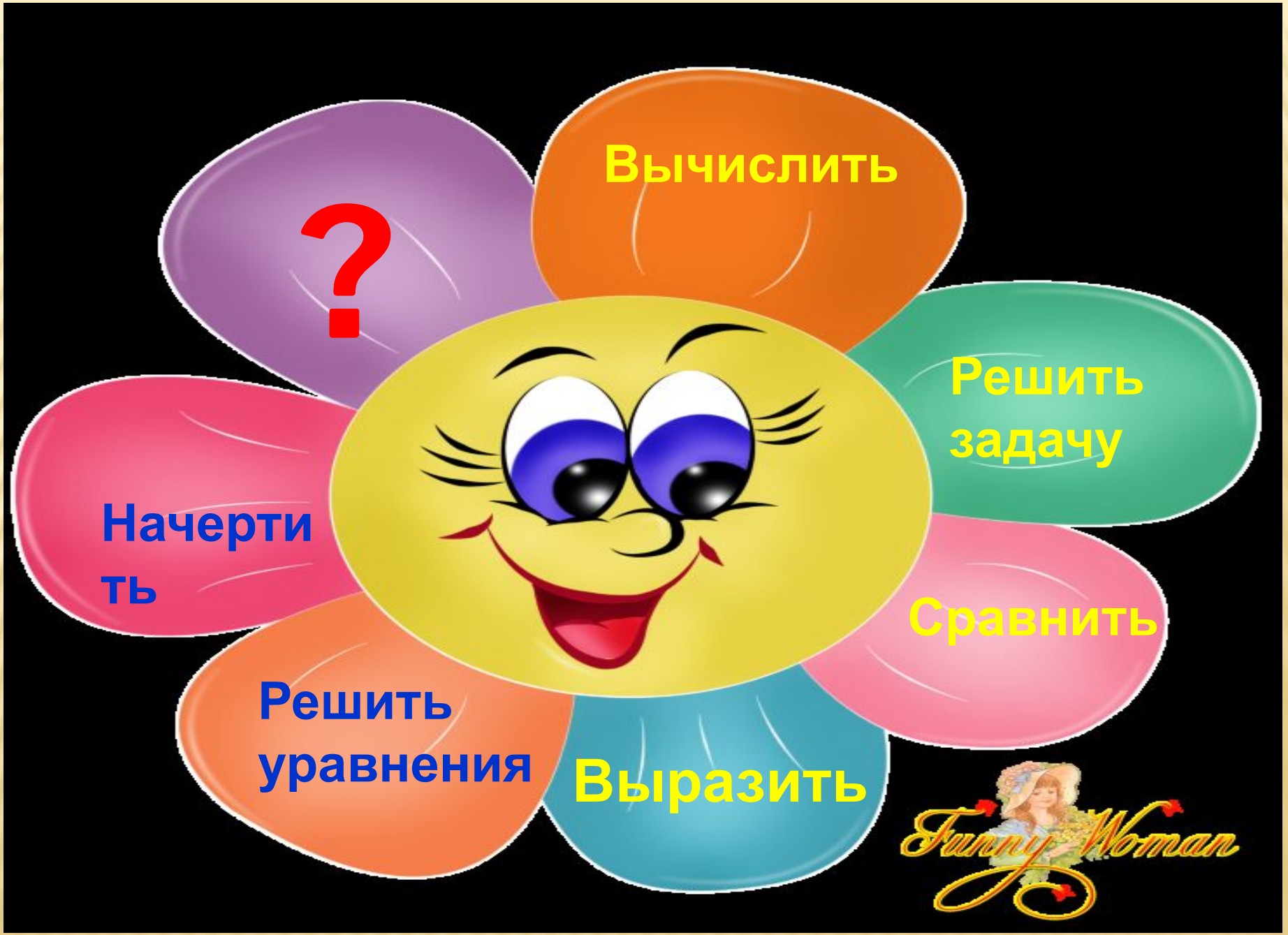

Начертить прямоугольник длина которого 8см, а ширина на 5 см короче. Найти Р и S.

?
Вычислить
Решить задачу
Сравнить
Выразить
Решить уравнения
Начертить
Funny Woman

СКОЛЬКО ПРЯМОУГОЛЬНИКОВ НА РИСУНКЕ?

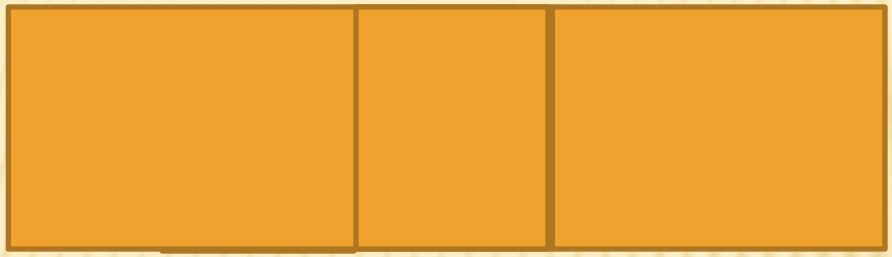

6 прямоугольников

Вставь пропущенные числа.

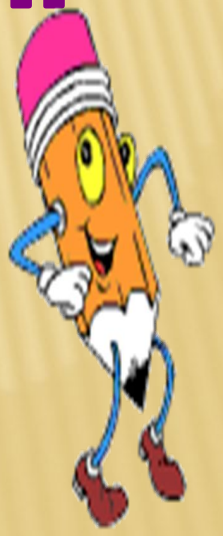

100, 107,..., 121, 128,..., 142.

370, 363,..., 349,..., 335,....

70, 63,..., 49,..., ..., 28.