Измеряем длину в дециметрах и сантиметрах

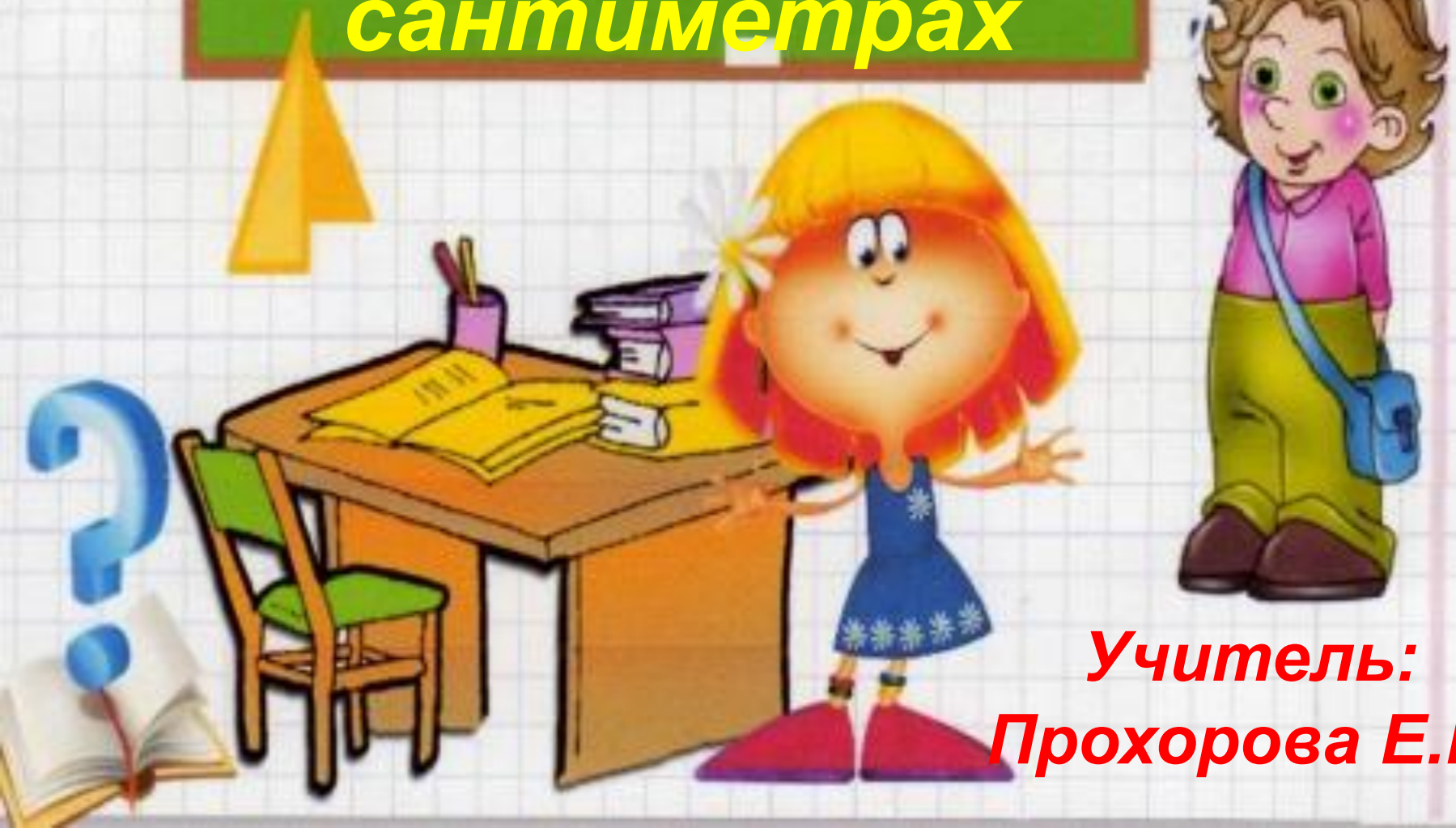

Учитель:
Прохорова Е.П.

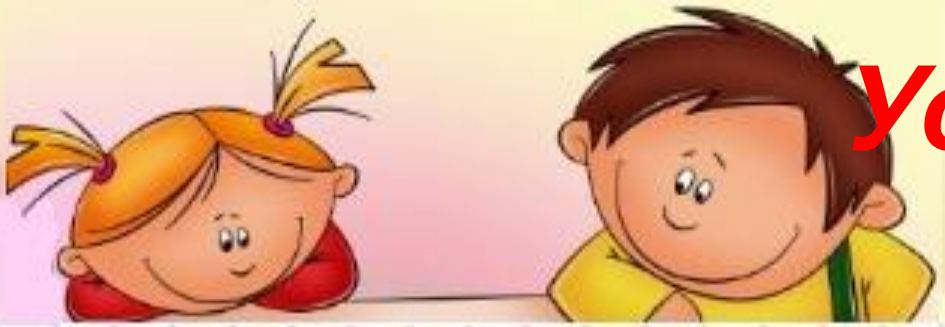

Устный счёт

1. Назови самое маленькое двухзначное число.
2. Какое число при счёте следует за числом 15.
3. Какое число при счёте стоит перед числом 18.
4. Назови соседей числа 13.
5. Число 17 увеличить на 1.
6. Число 17 уменьшить на 1.
7. От 18 два шага вправо.
8. От 18 два шага влево.
9.

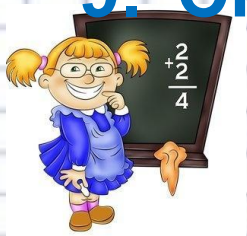

Сколько месяцев в году.

Построй отрезок

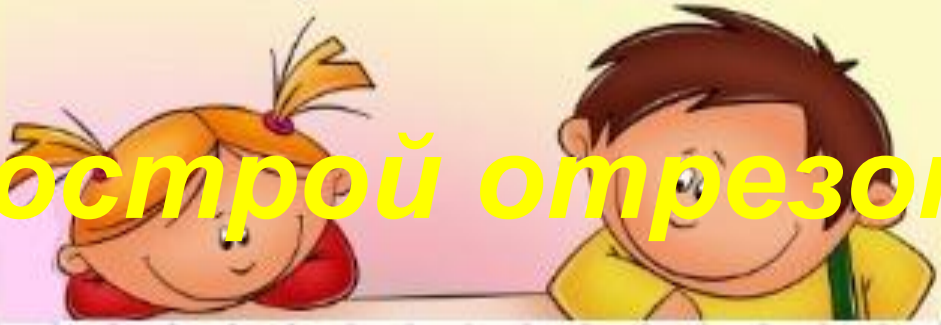

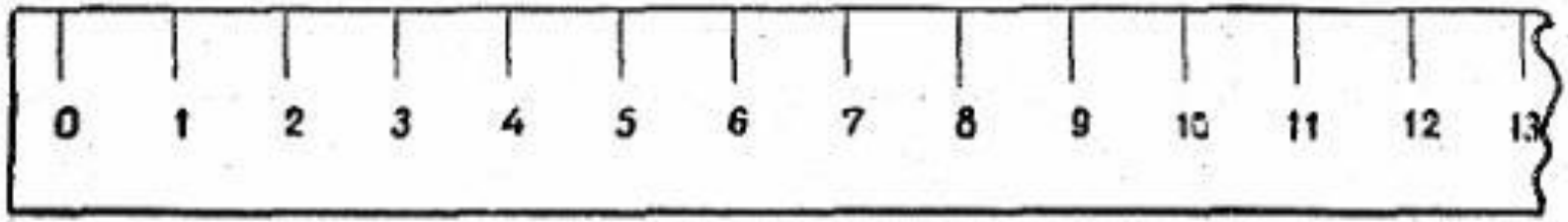

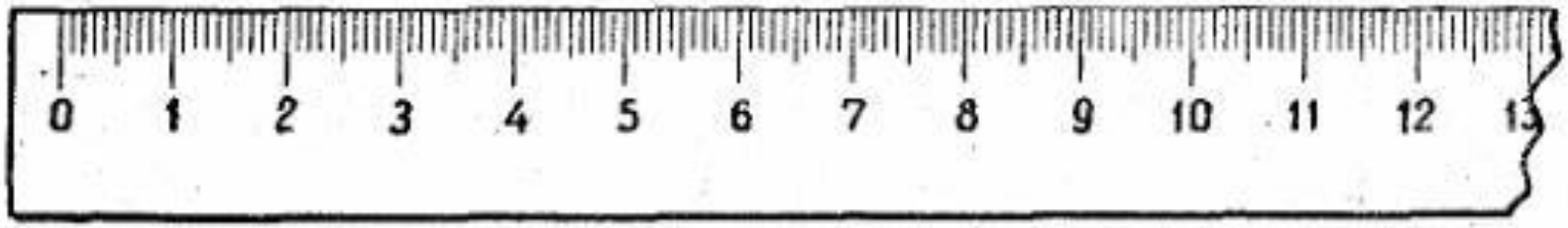

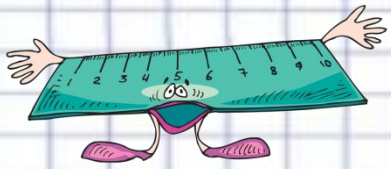

Вставь подходящие числа

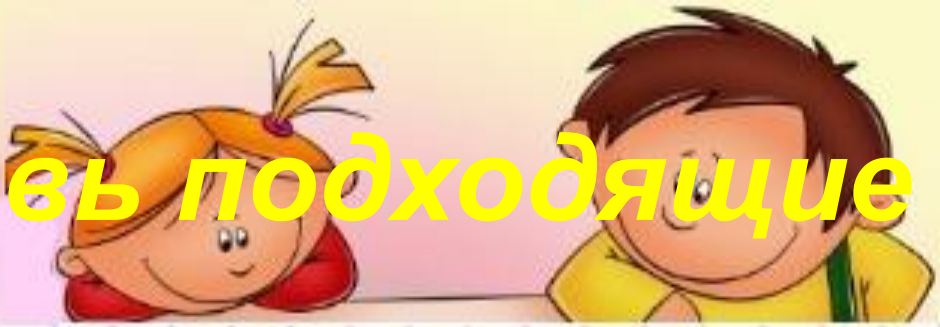

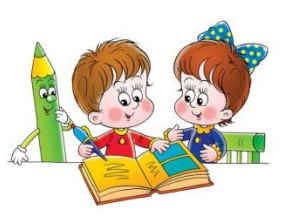

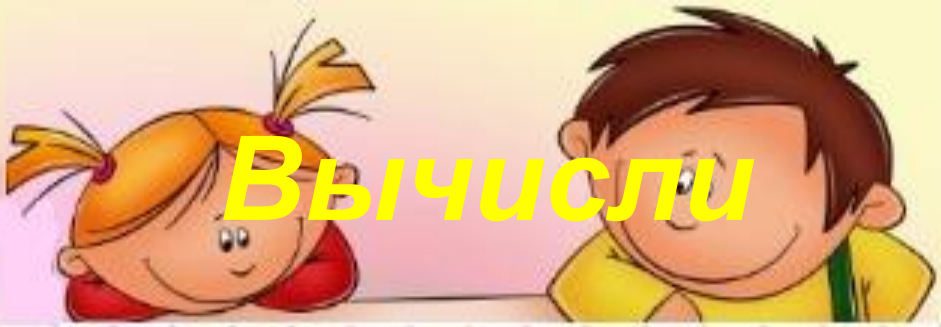

- 11 это …. и…
- 12 это … и …
- 13 это … и …
- 14 это … и…
- 15 это … и …
- 16 это … и …
- 17 это … и …

18 это … и …

19 это … и …

Вычисли

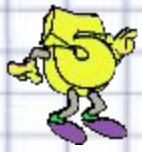

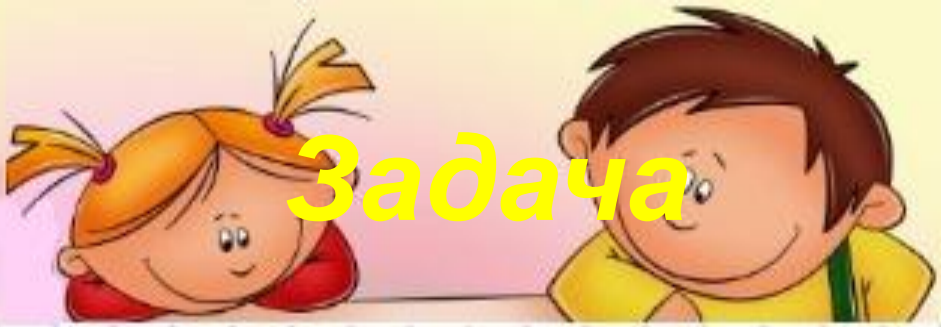

10+3=	11-10=	18-8=
12-2=	11-1=	18-10=
12-10=	13-3=	10+7=
10+5=	13-10=	17-10=
15-10=	16-6=	17-7=
15-5=	16-10=	10+4=
19-9=	10+6=	14-4=
19-10=	10+ 8=	14-10-

Задача

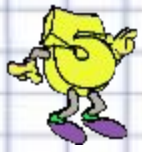

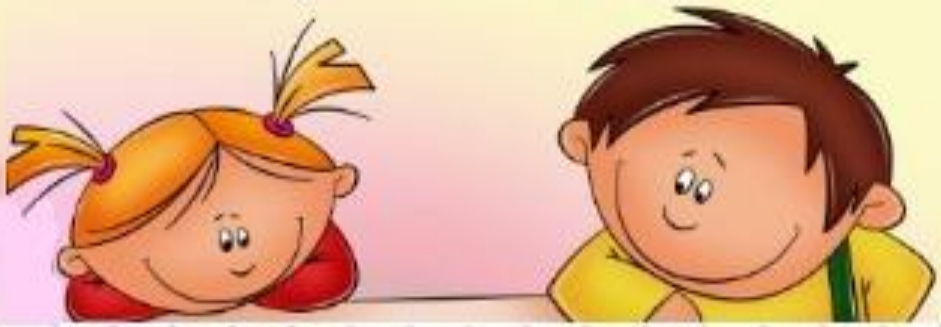

- Яна купила <u>булочку</u> за 10 рублей и <u>чай</u> за 4 рубля. Сколько стоит вся покупка?

- *Спасибо за урок!*

- -Что узнали нового?
- -Чему научились?
- - Что было очень трудно?
- -Что далось легче всего?

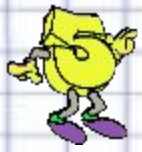