Окружающий мир
2 класс

Берегись автомобиля

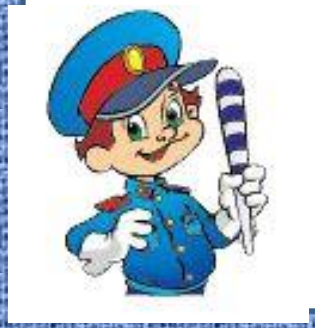

Автор-составитель:
учитель начальных классов
МОУ «СОШ ст. Евсино»
Фокина Лидия Петровна

Тест по теме «Берегись автомобиля!»

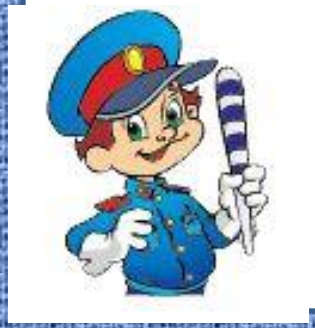

Инструкция:

1. Прочитай внимательно вопрос.
2. Прочитай внимательно все ответы. Помни, что ответов может быть несколько.
3. Выбери геометрическую фигуру (или фигуры □ ○ △ , , соответствующую вашему ответу.
4. Нарисуй на своём контрольном листе.

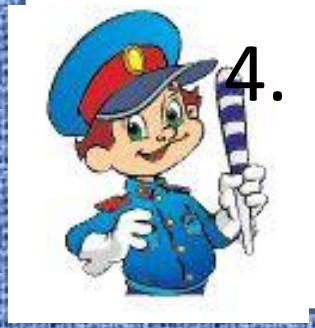

1.

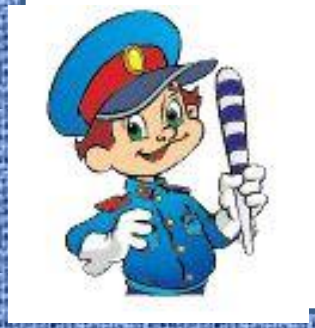

Какой сигнал светофора запрещает движение?

△ красный сигнал

□ жёлтый сигнал

○ зелёный сигнал

2.

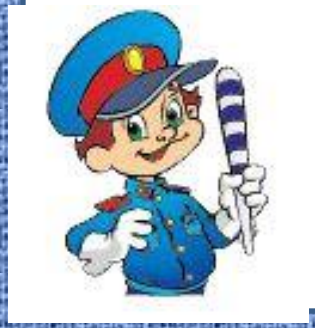

Что должен делать пешеход при зелёном сигнале светофора для автотранспорта?

△ стоять

□ готовиться к движению

○ переходить улицу

3.

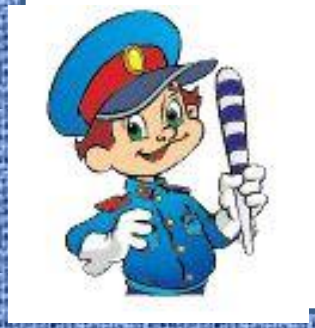

Какой переход является самым безопасным?

△ на светофоре

□ по «зебре»

○ подземный переход

4.

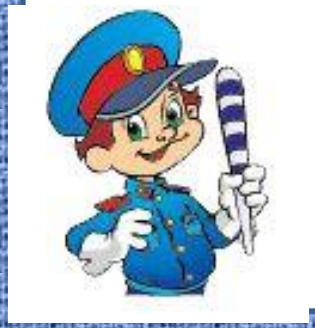

Куда надо посмотреть сначала при переходе улицы?

△ налево

□ направо

○ вперёд

5.

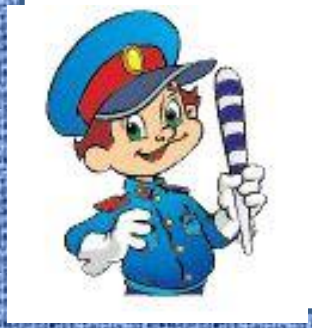

Какое транспортное средство надо обходить спереди?

△ троллейбус

□ трамвай

○ автобус

6.

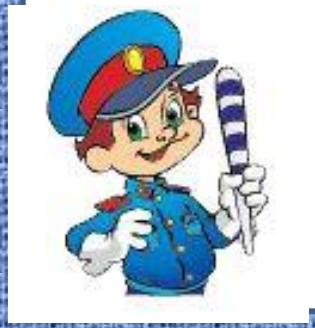

Закончи определение: «Вымощенная или покрытая асфальтом проезжая часть улицы – это …»

△ тротуар

□ мостовая

○ обочина

7.

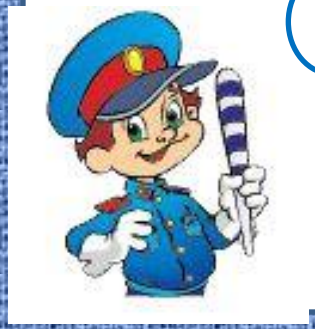

Что означают знаки треугольной формы в красной рамке?

△ разрешают совершать какие-то действия

□ сообщают о том, что находится впереди

○ предупреждают о возможной опасности

8.

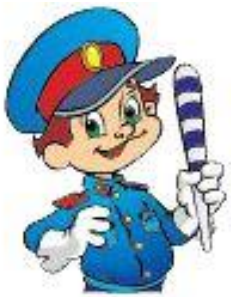

Что означают знаки круглой формы в красной рамке?

△ разрешают совершать какие-то действия

□ запрещают совершать какие-то действия

○ предупреждают о возможной опасности

9.

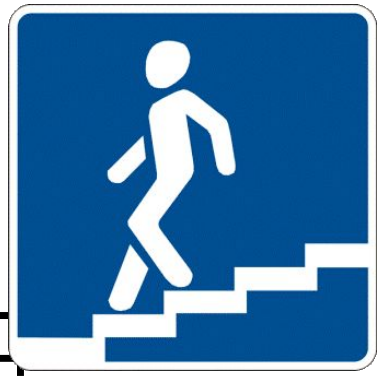

Как называется этот знак?

△ пешеходный переход

□ надземный переход

○ подземный переход

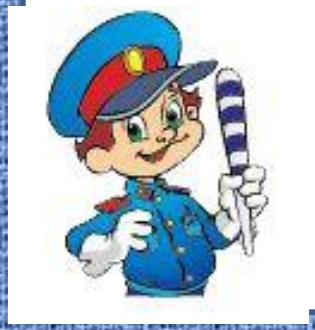

10.

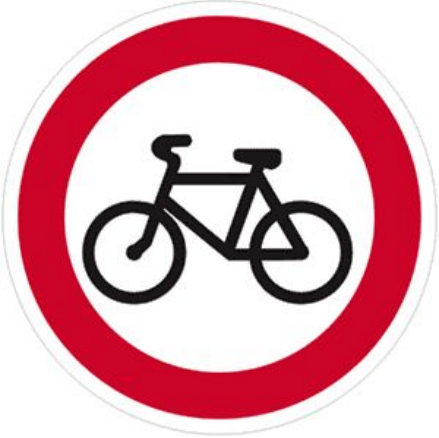

Как называется этот знак?

△ движение транспор-
запрещено

□ движение на велосипедах
запрещено

○ велосипедная дорожка

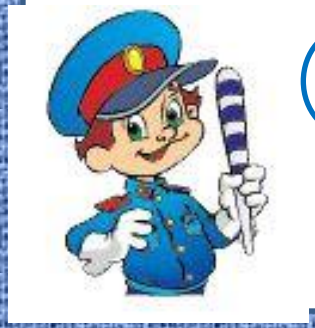

Ключ к ответам

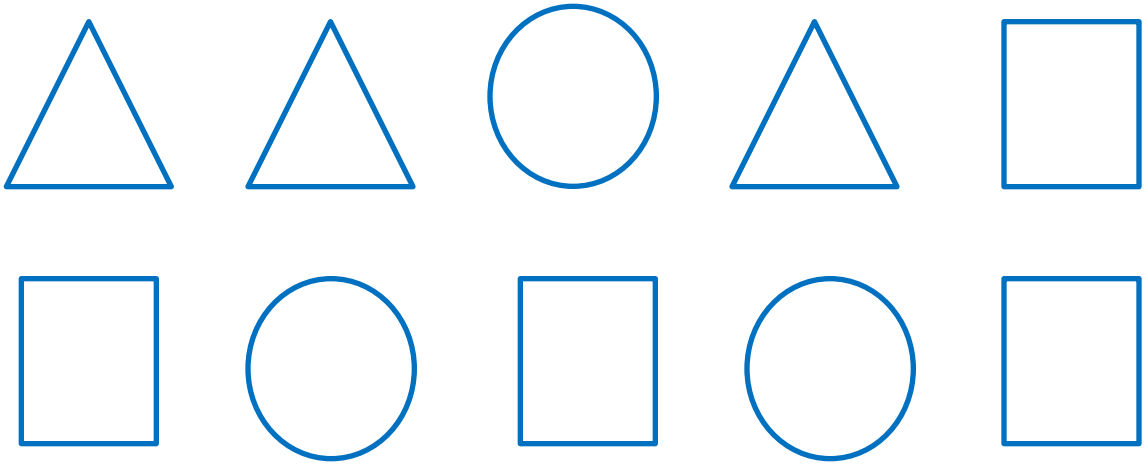

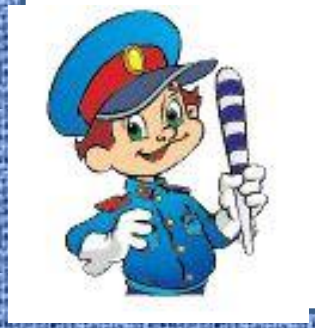