Число 7. Цифра 7.

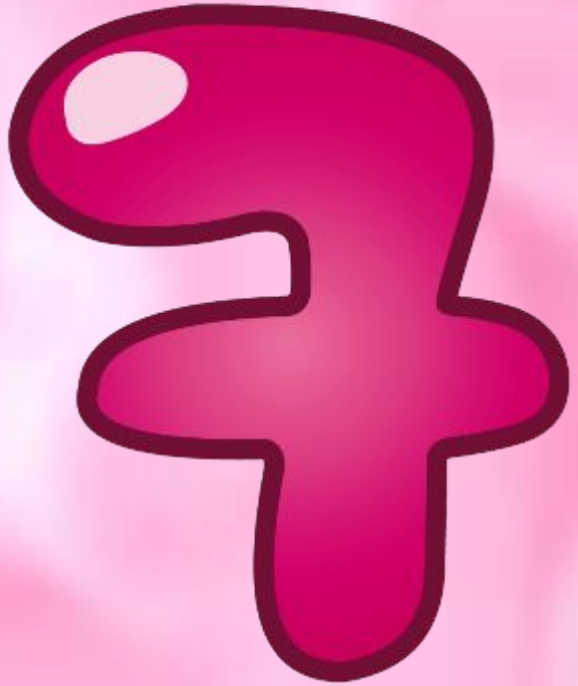

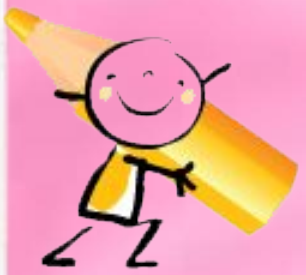

Урок № 24

УСТНЫЙ СЧЁТ

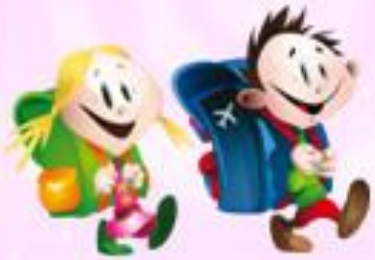

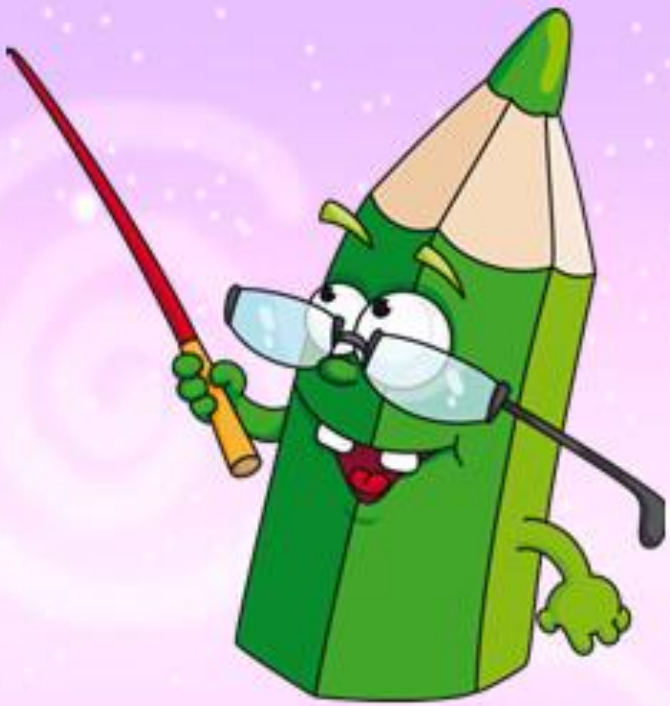

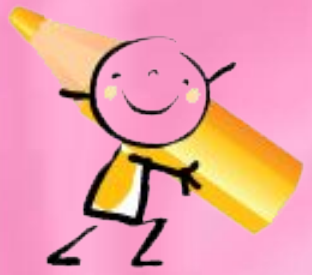

Какие числа пропущены?

5 6 7 9 10

2 3 4 5 7 8

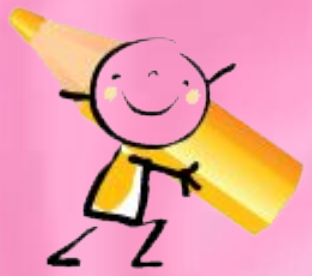

Найди ошибки.

$4 + 2 < 7$

$5 + 1 = 6$

$6 - 1 > 3$

$9 - 2 = 5$

$4 + 3 < 5$

Найди отличия.

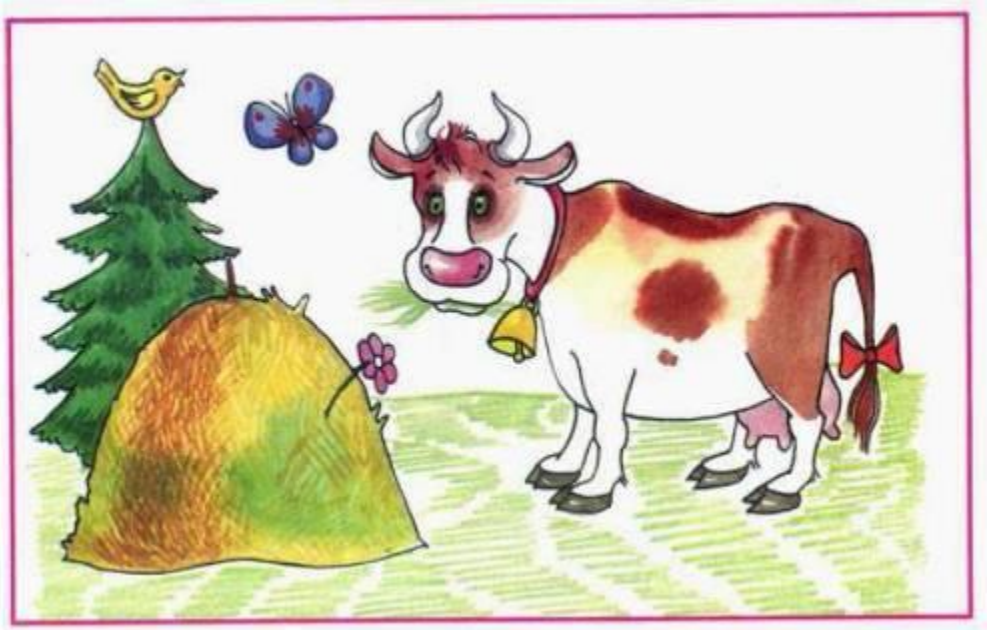

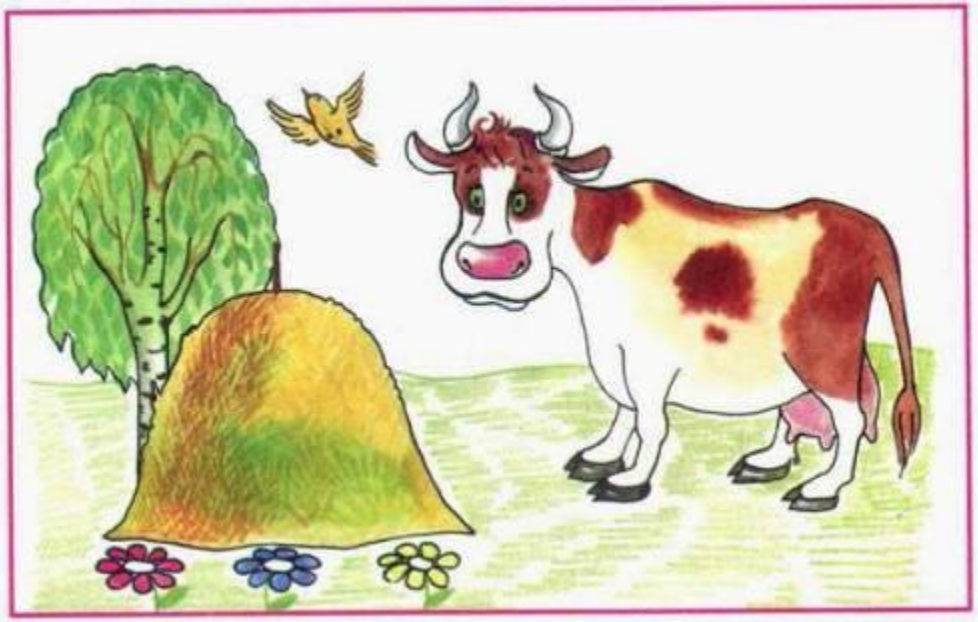

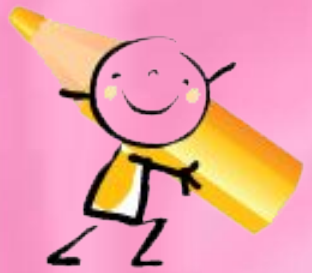

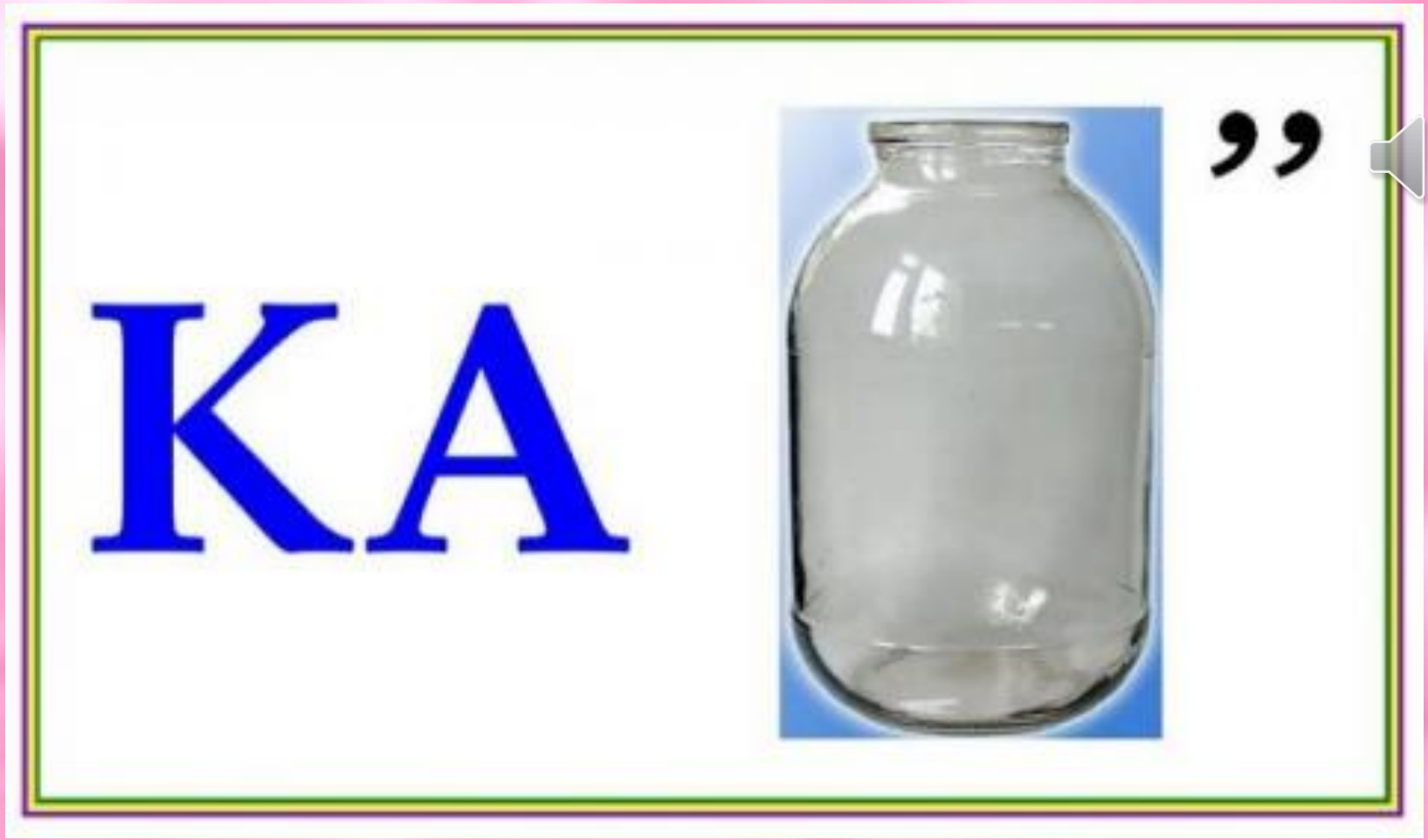

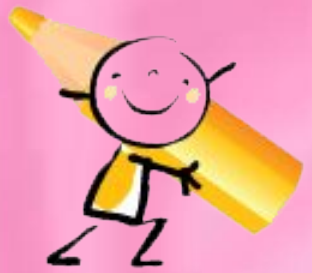

каба

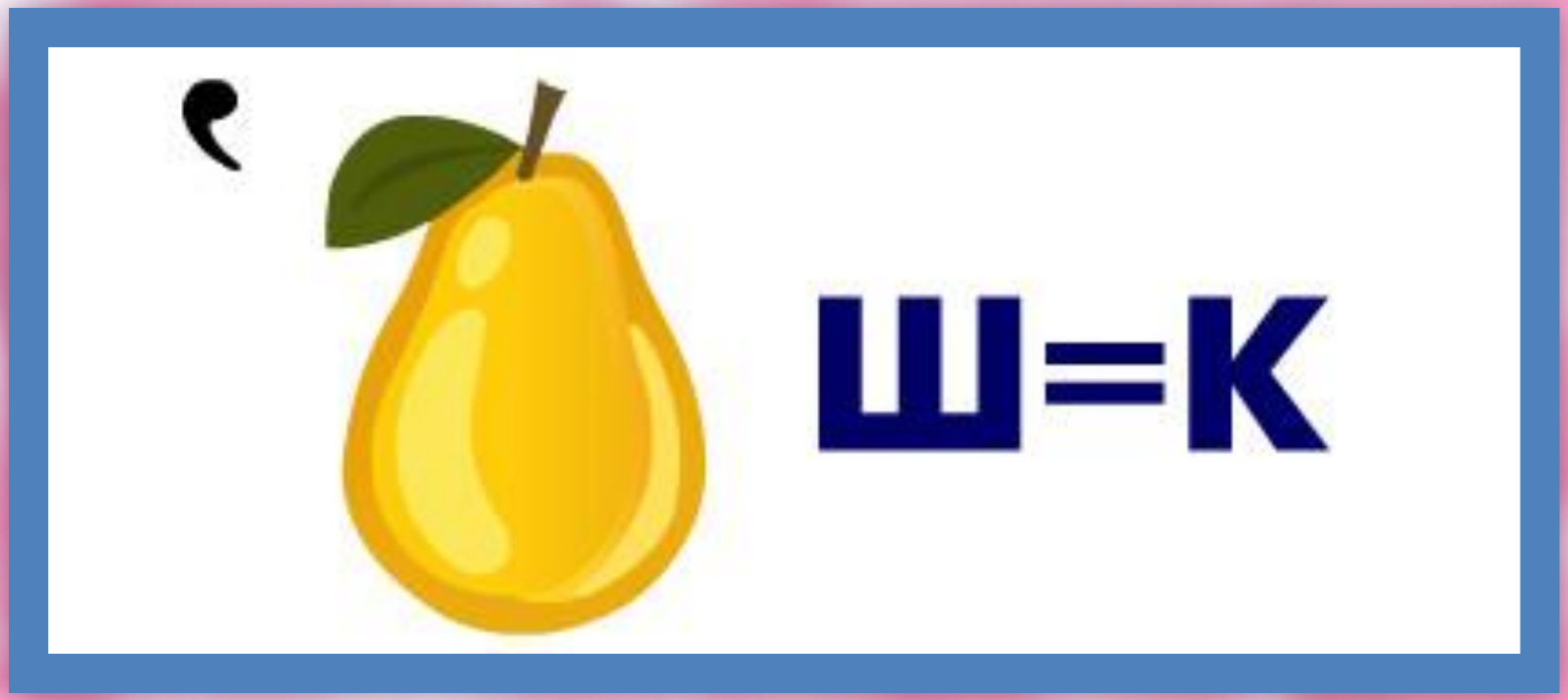

г'ра

а

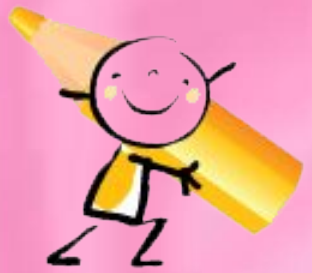

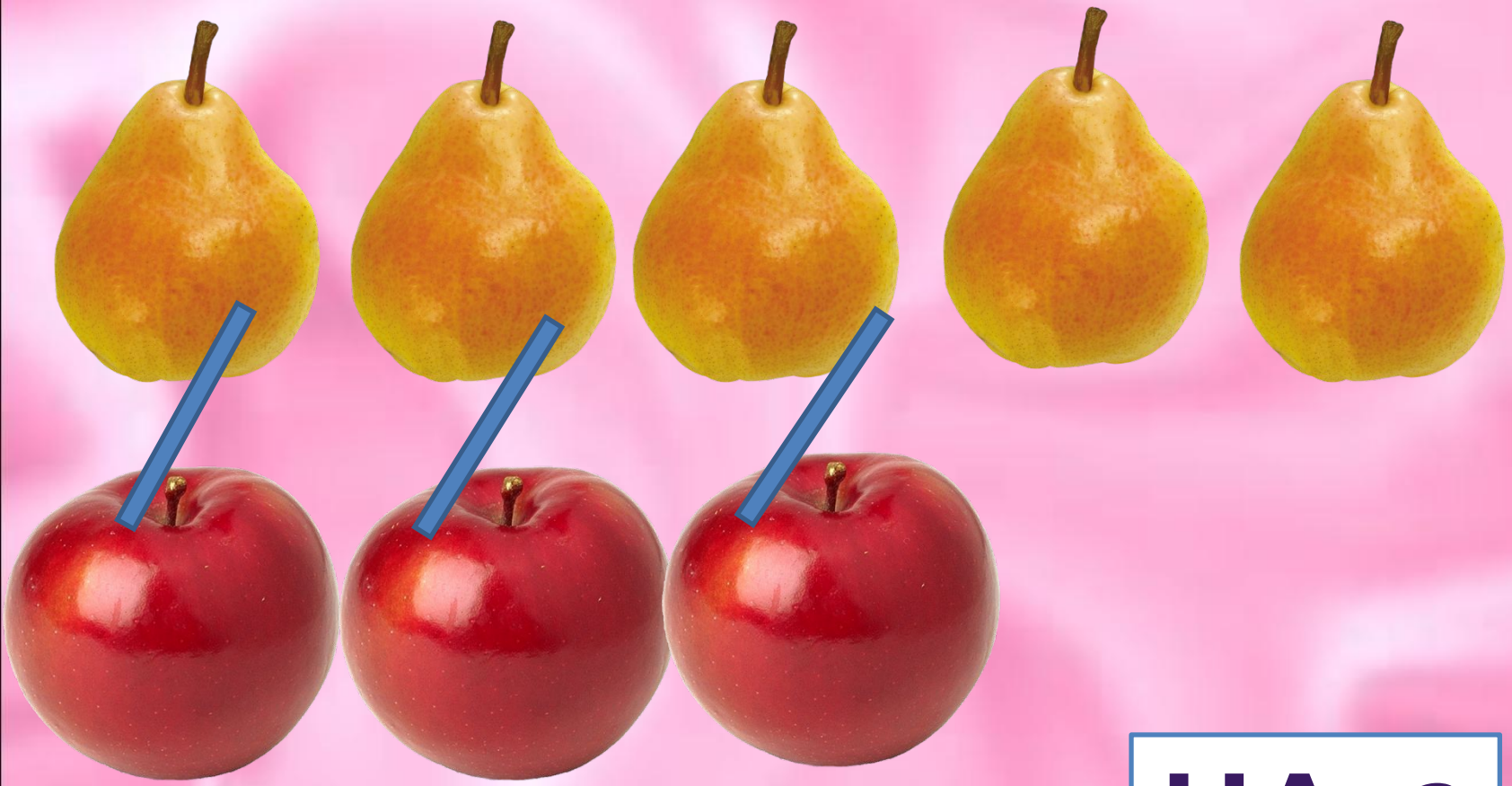

НА 2

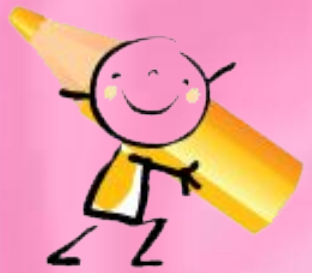

На сколько груш больше, чем яблок?

Три цыпленка стоят
На скорлупки глядят.
Три яичка в гнезде
У наседки лежат.
Сосчитай поверней,
Отвечай поскорей:
Сколько будет цыплят
У наседки моей?

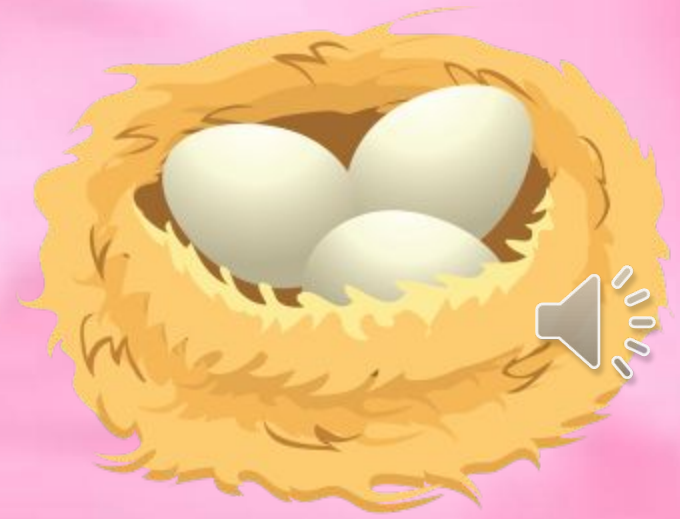

6

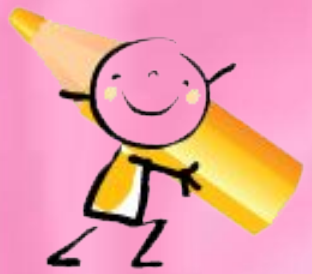

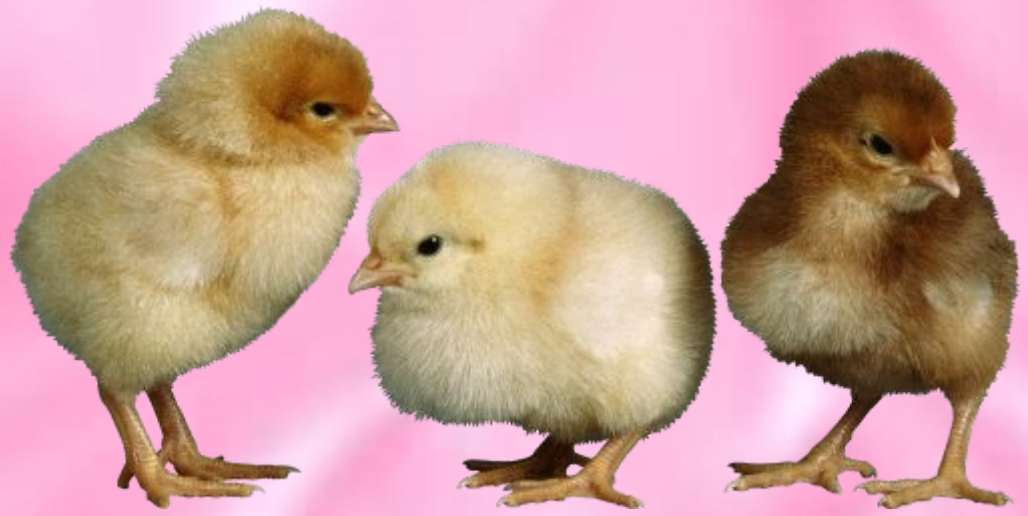

5

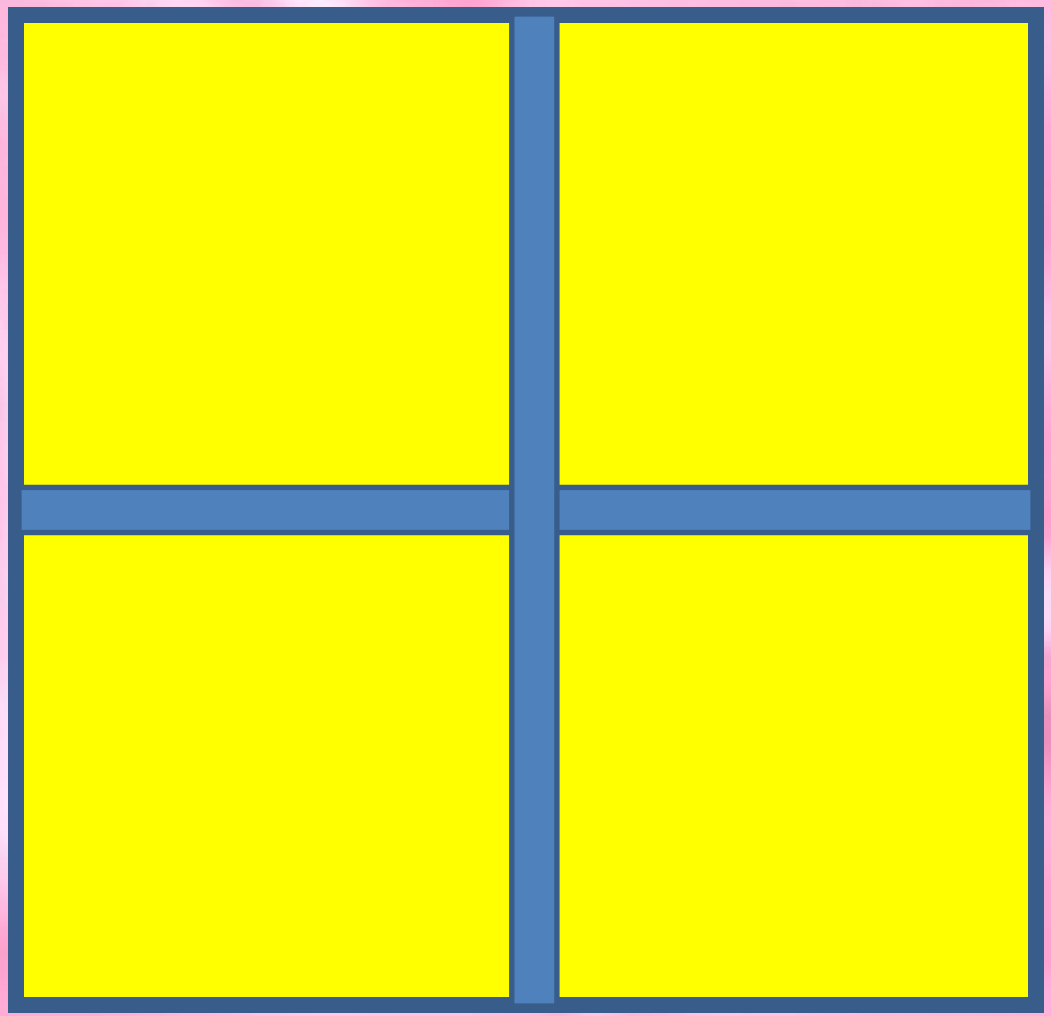

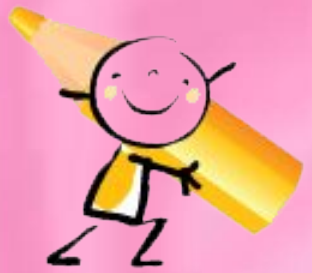

Сосчитай сколько здесь квадратов?

НОВЫЙ МАТЕРИАЛ

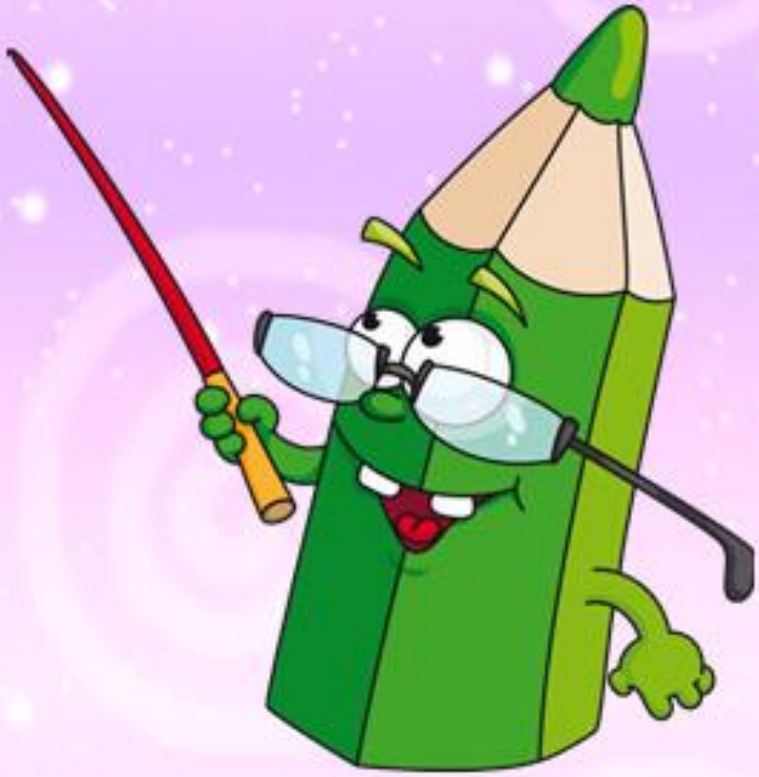

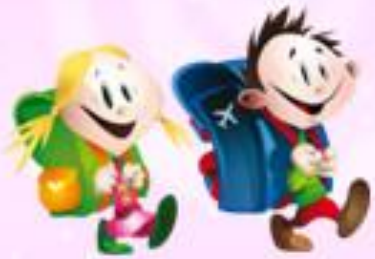

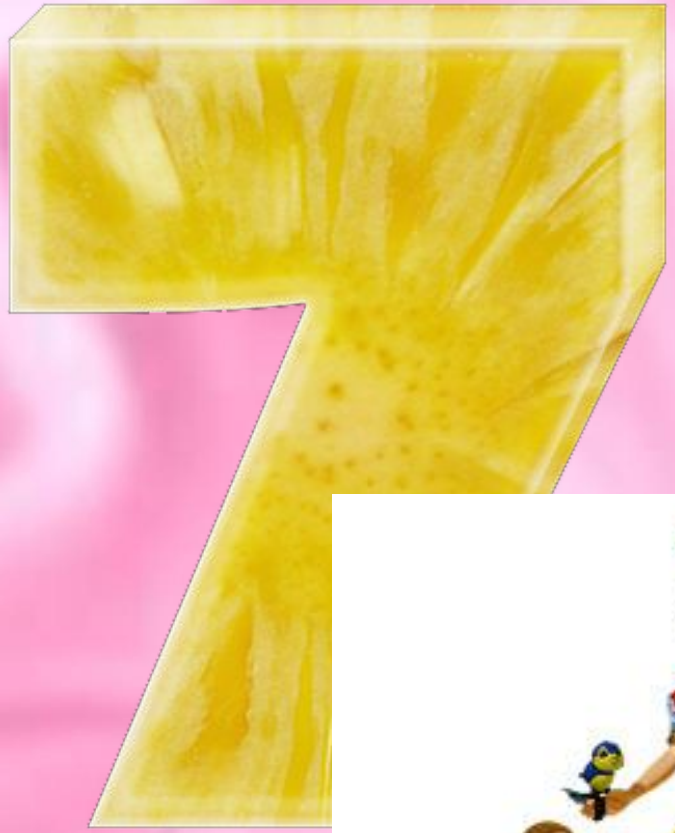

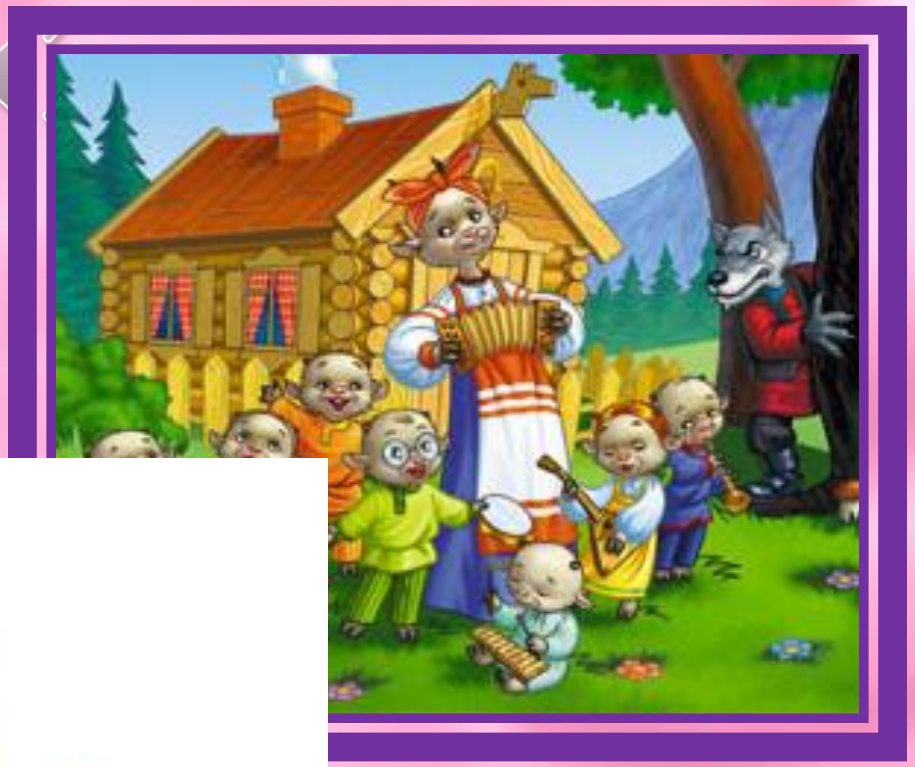

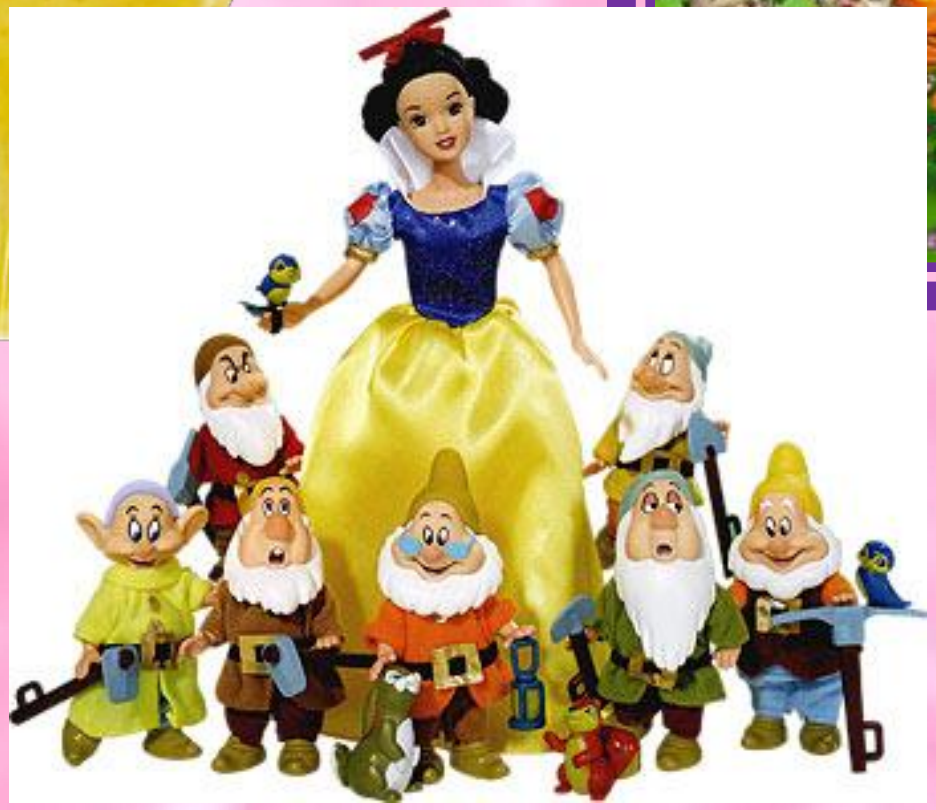

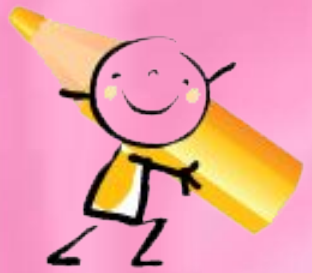

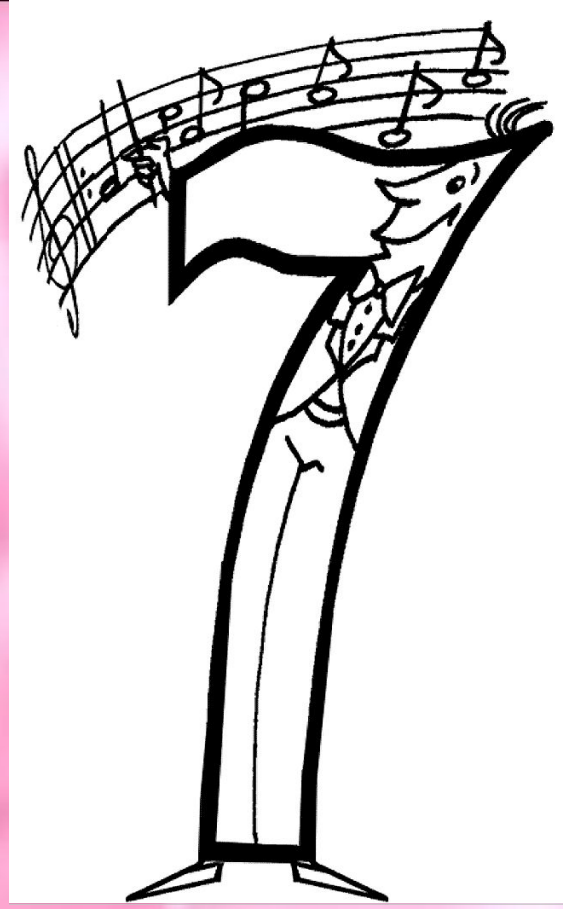

Семицветный мостик свой
Кто раскинул над рекой?
Это радуга-дуга
Засверкала в облаках.
Ее краски Цифра 7
Подарила щедро всем,
Чтобы люди не грустили,
Чтобы красоту ценили.

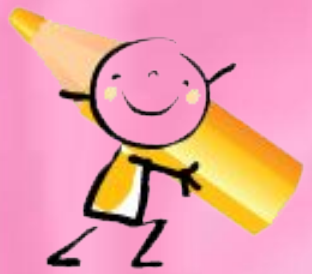

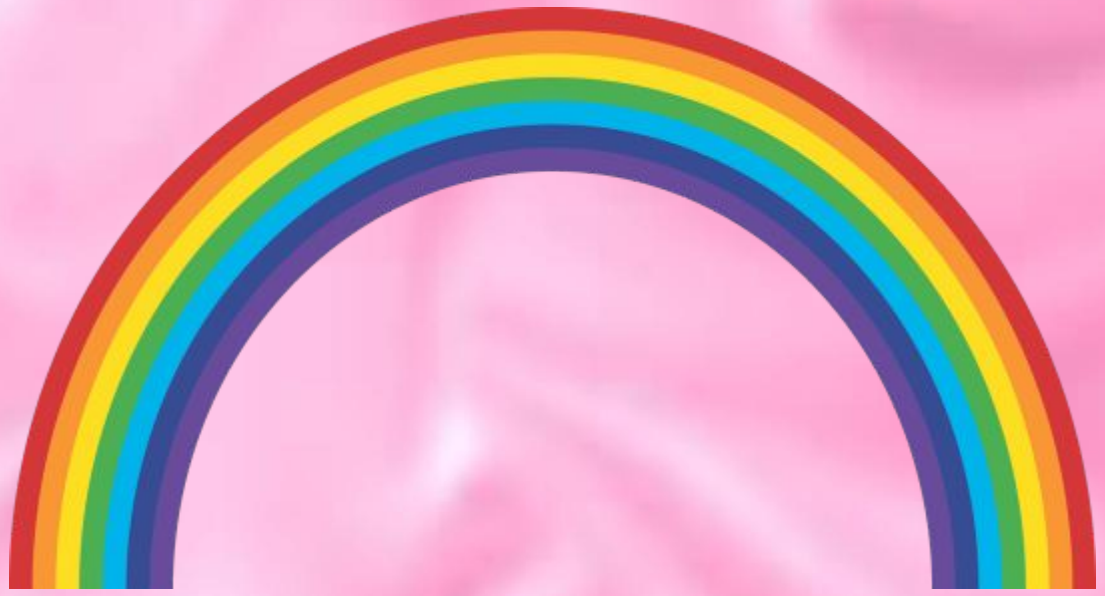

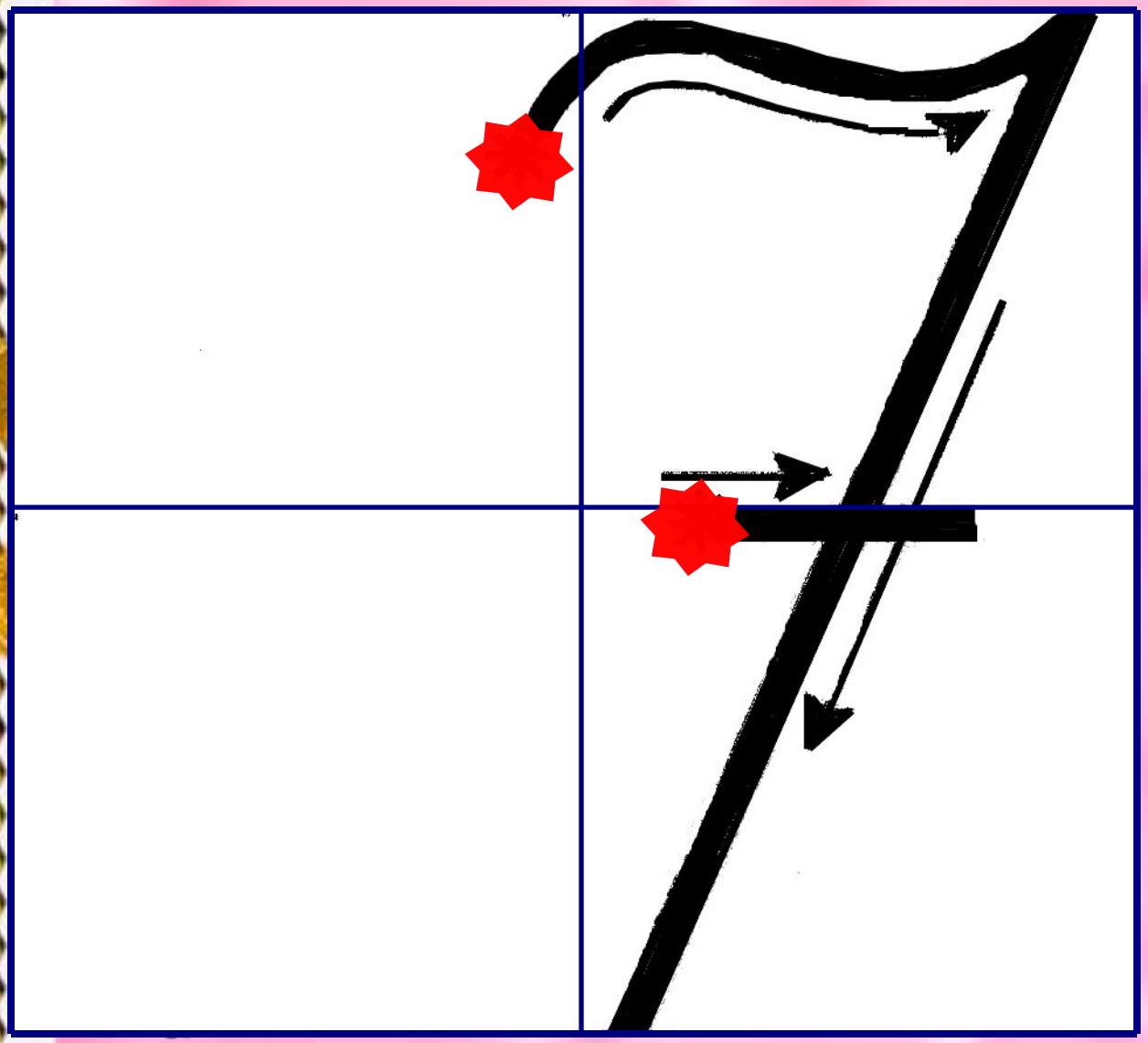

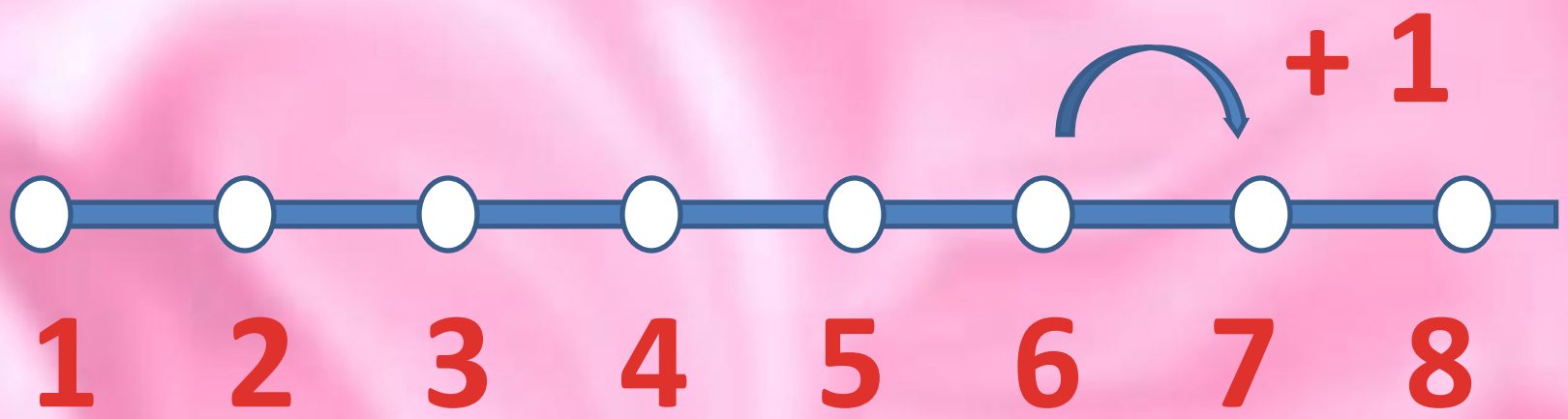
+ 1
1 2 3 4 5 6 7 8

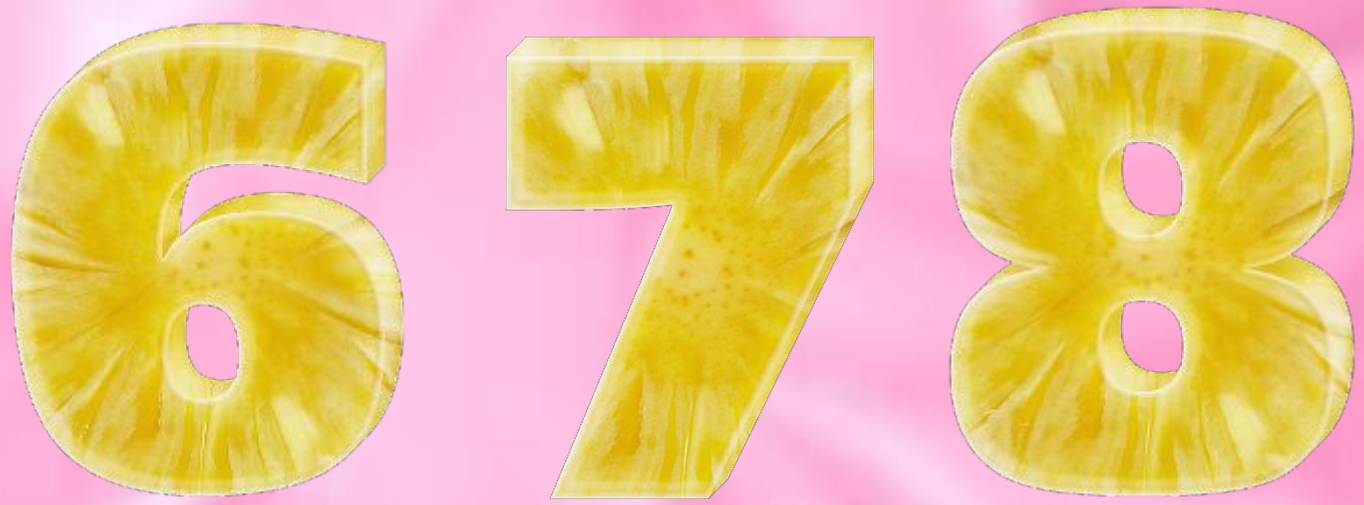
6 7 8

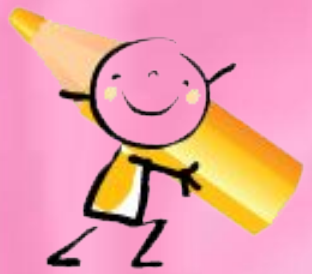

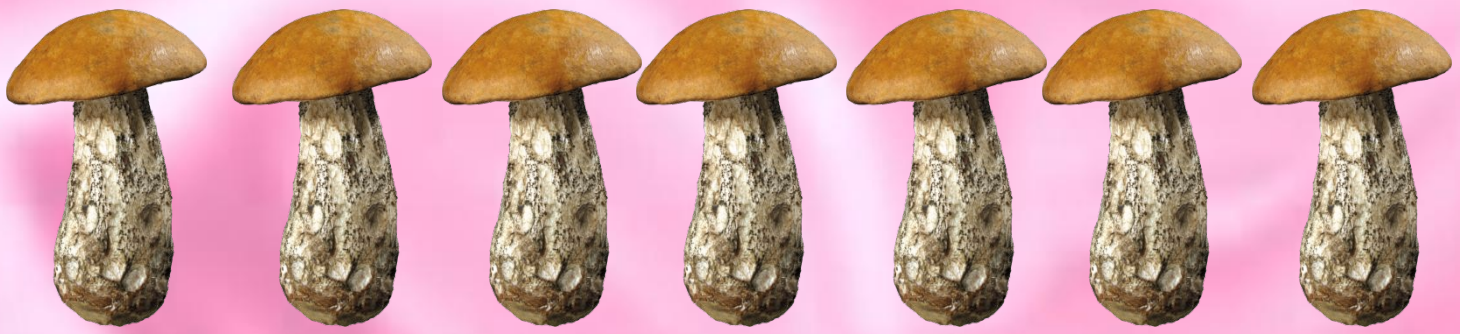

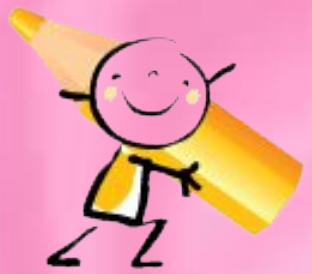

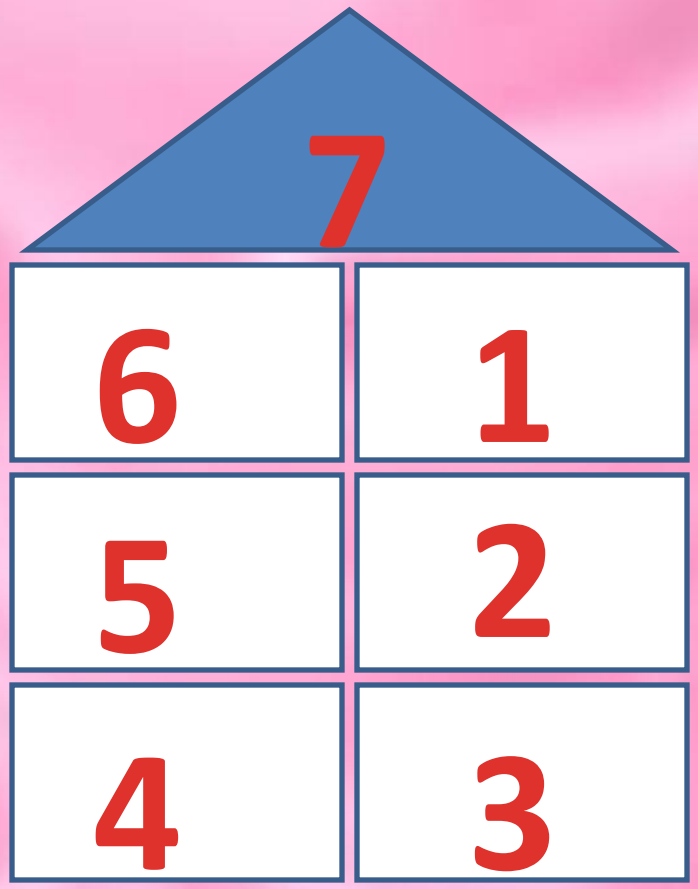
7
6
1
5
2
4
3

РАБОТА ПО УЧЕБНИКУ

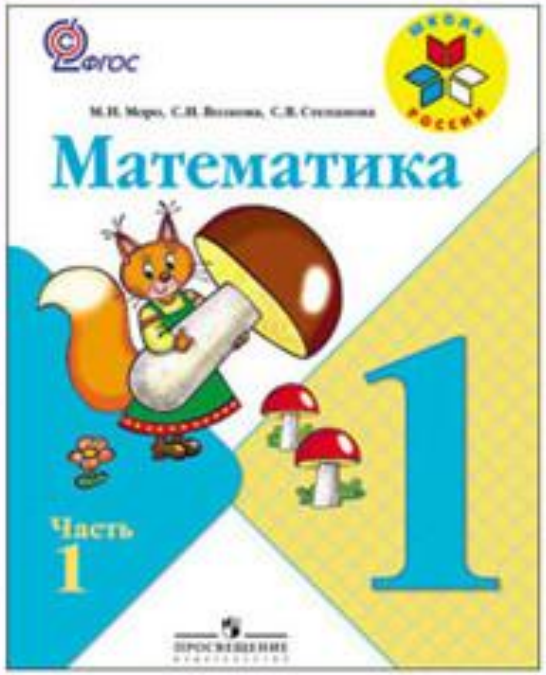

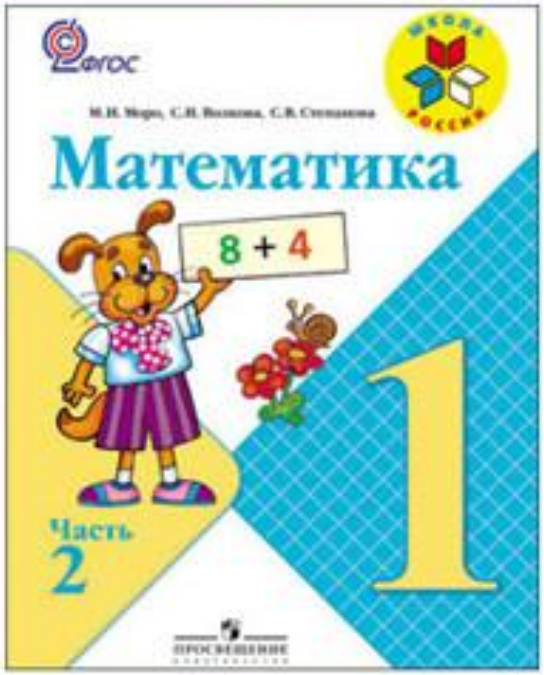

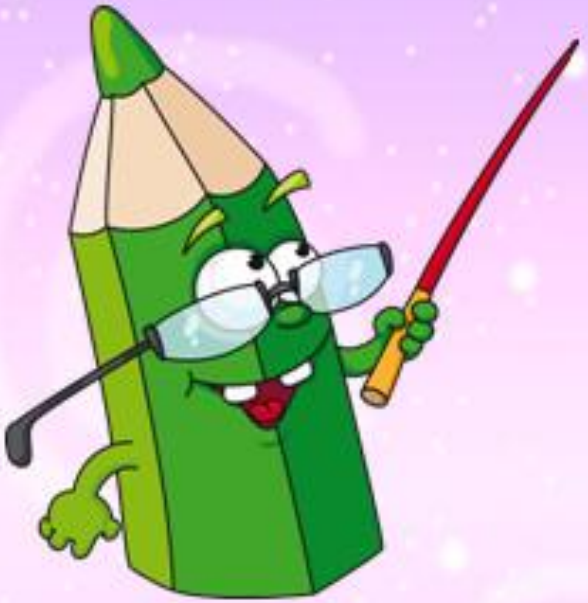

Стр. 54 - 55

Составь задачи по картинке.

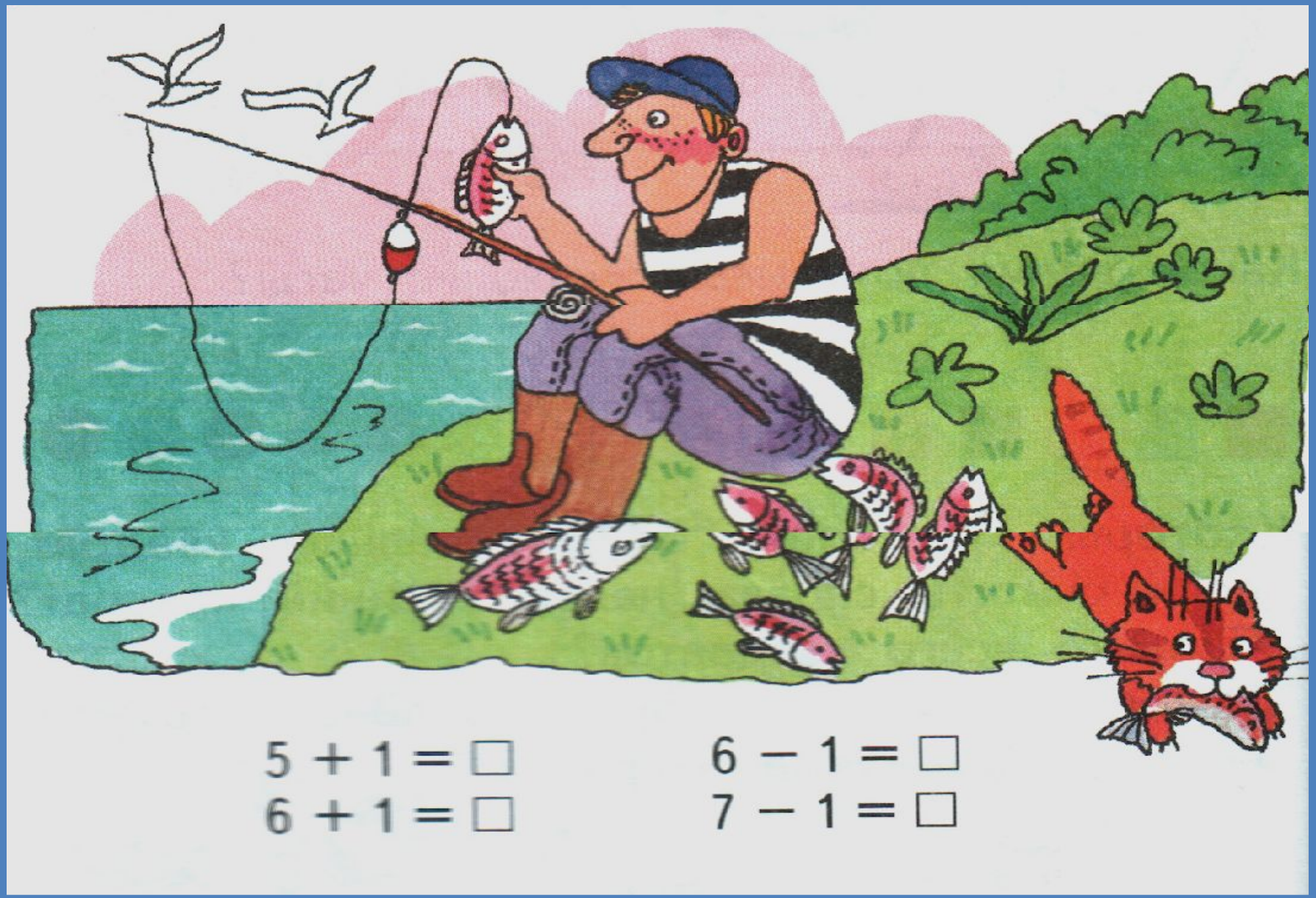

5 + 1 = □

6 + 1 = □

6 − 1 = □

7 − 1 = □

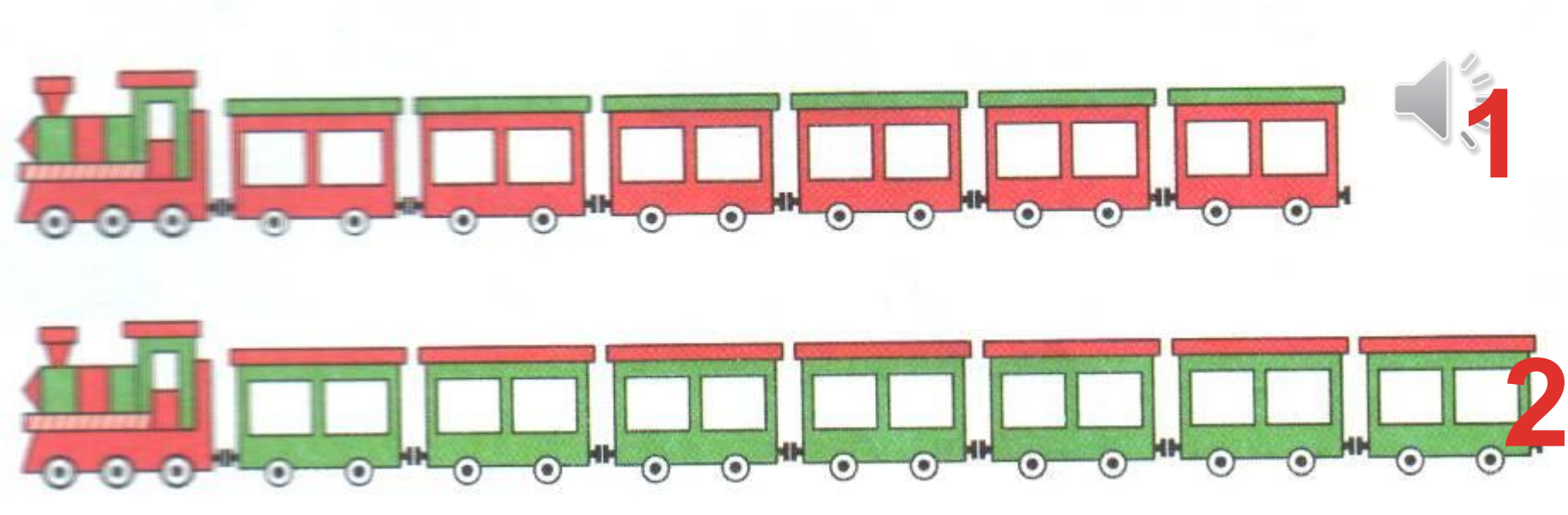

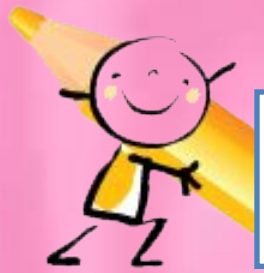

Сколько вагонов в каждом поезде? В каком из них больше вагонов и на сколько?

РАБОТА В ТЕТРАДИ

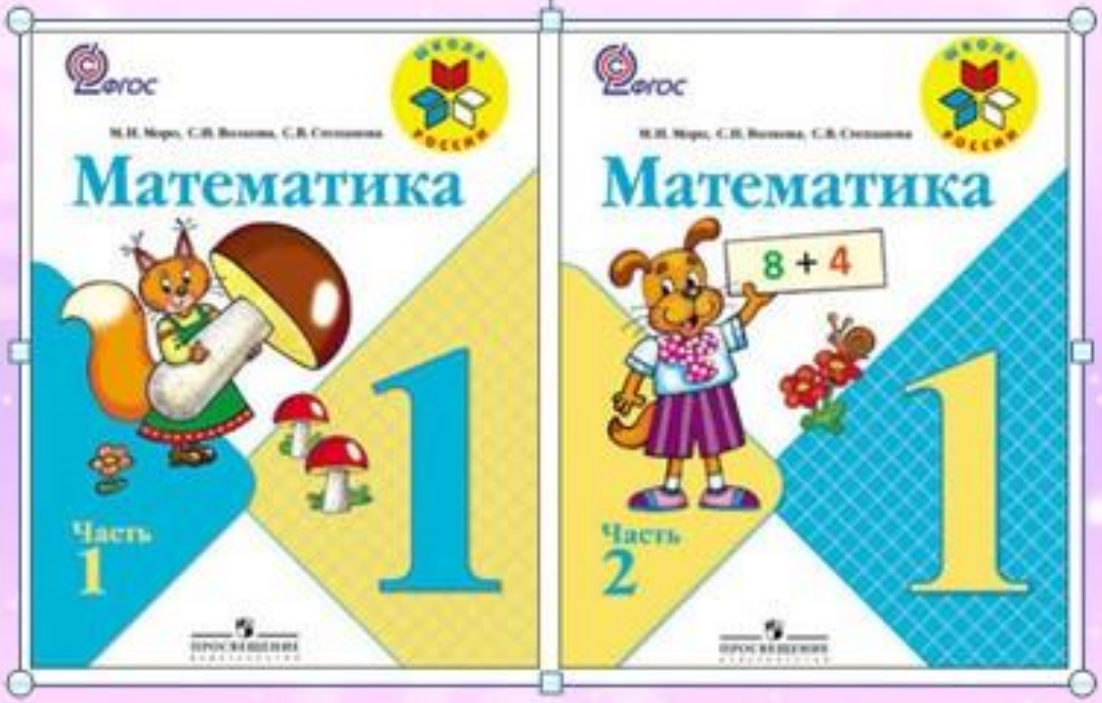

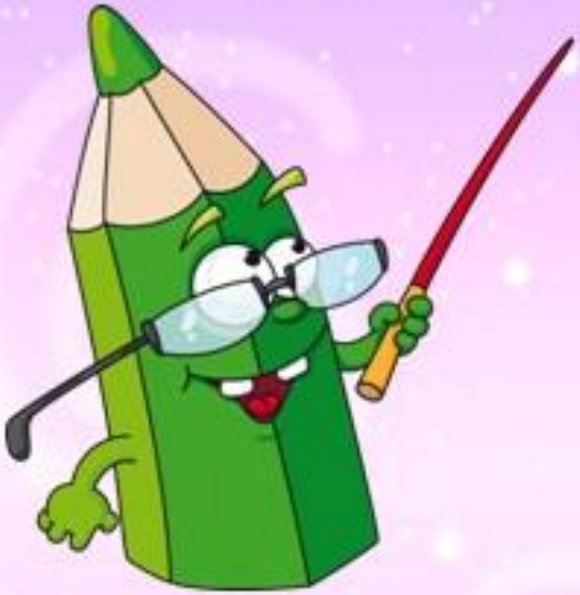

Стр. 21

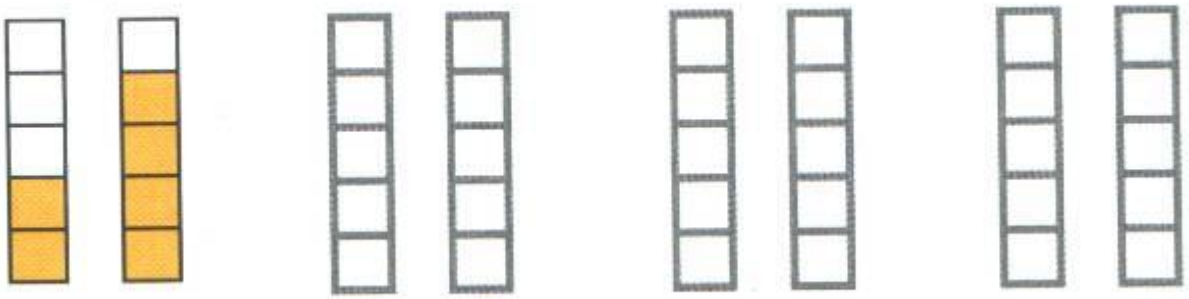

Раскрась рисунок так, чтобы он подходил к записи.

2 < 4 4 > 3 3 < 5 4 = 4

5– = 4 – 1 = 2 2 + 3 =

4– = 3 – 1 = 1 5 + 2 =

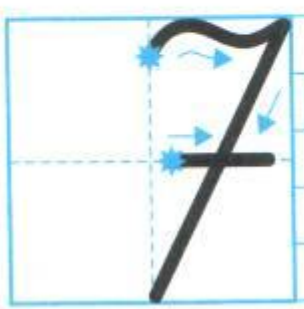

7 7 7 7 7 7 7 7 7

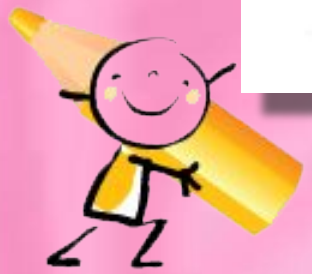

1, 2, , 4, 5, 6, 7. 7, 6, 5, , 3, 2, .

КОНЕЦ

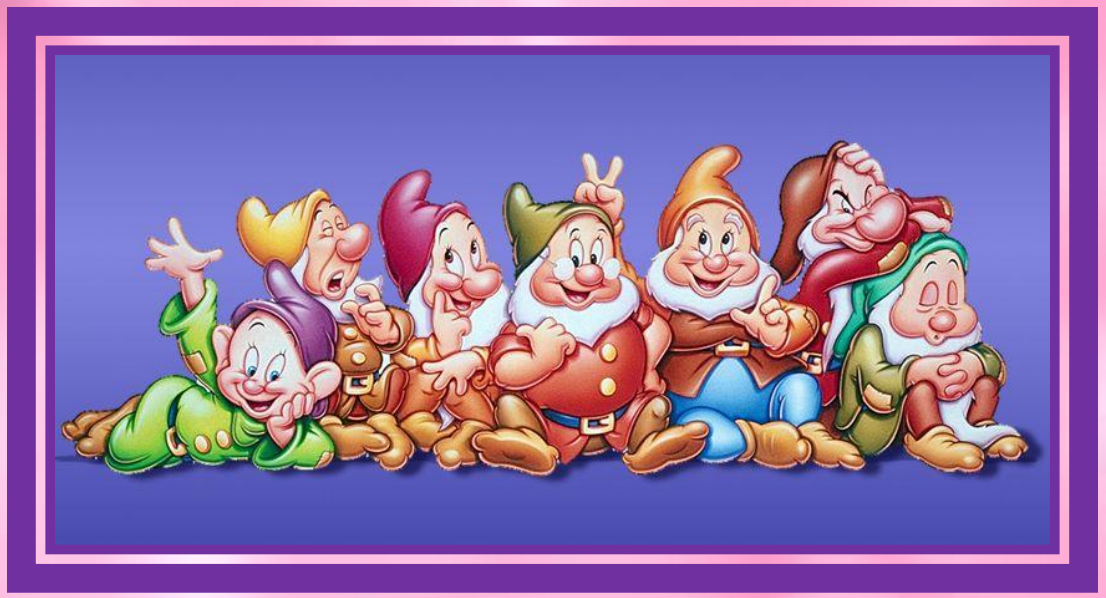

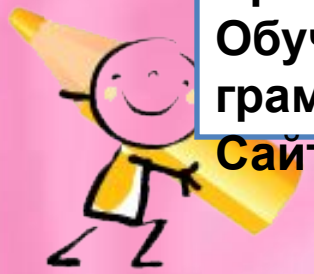

Презентация со сборника Елены Берюховой» «Математика. Обучение грамоте. Русский язык. Окружающий мир 1 класс»
Сайт: «Школа АБВ» http://www.shkola-abv.ru