ДВИЖЕНИЕ:

скорость, время, расстояние.

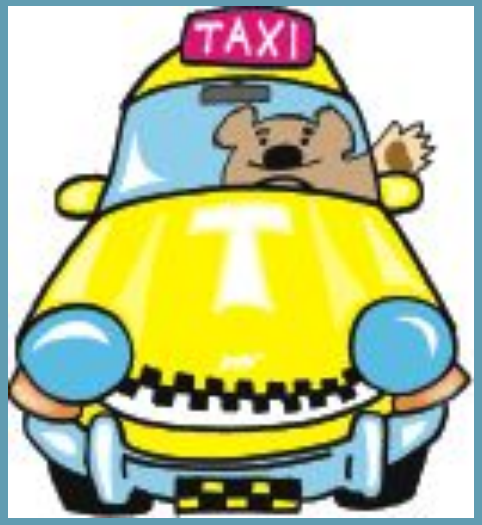

Математика 4 класс УМК «Гармония»

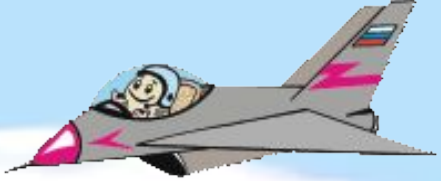

скорость движения

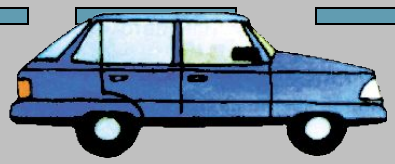

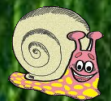

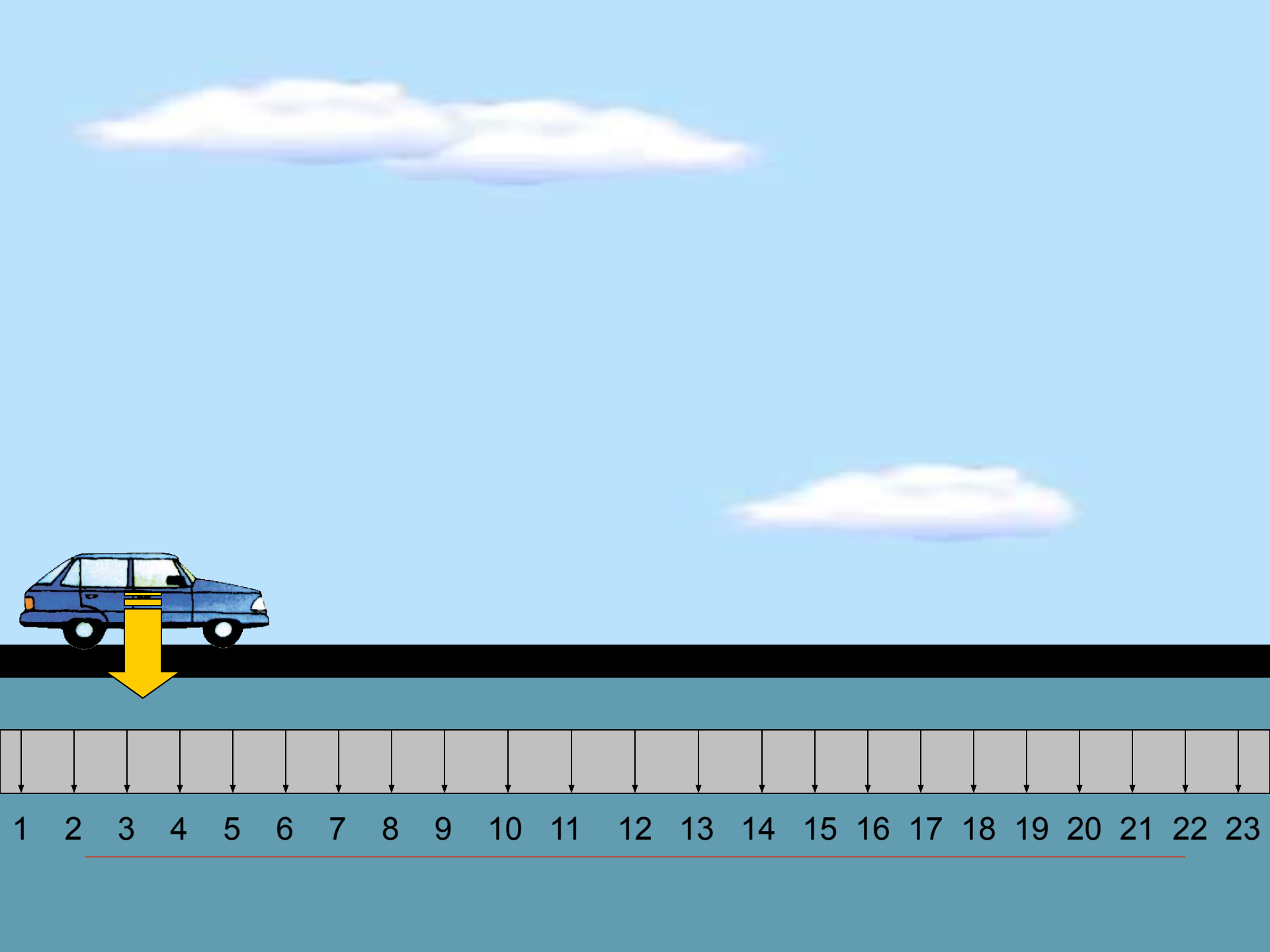
1 2 3 4 5 6 7 8 9 10 11 12 13 14 15 16 17 18 19 20 21 22 23

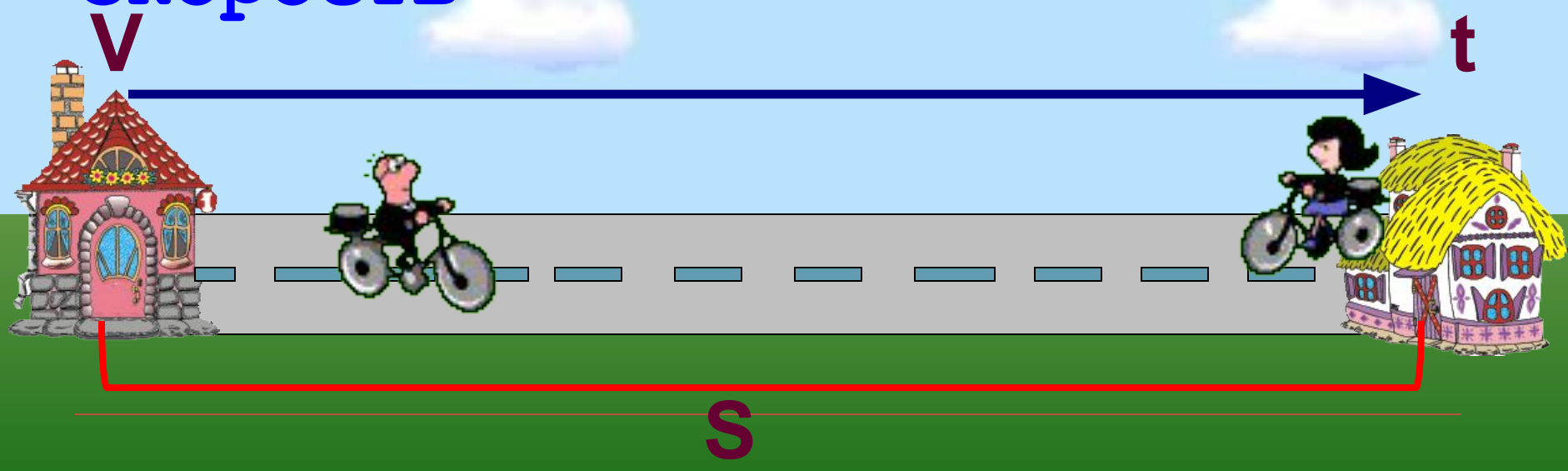

Движение - езда, ходьба в разном направлении.

Расстояние - S

Время - t

Скорость - V

Расстояние (s)

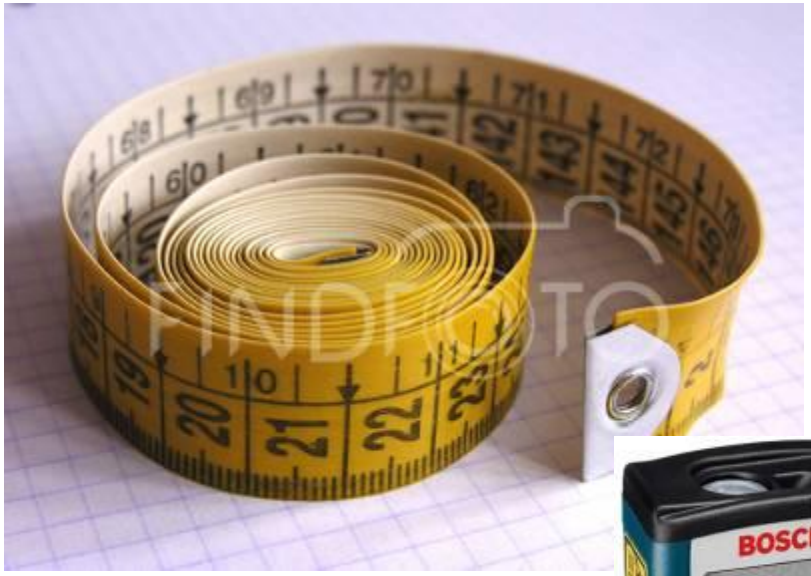

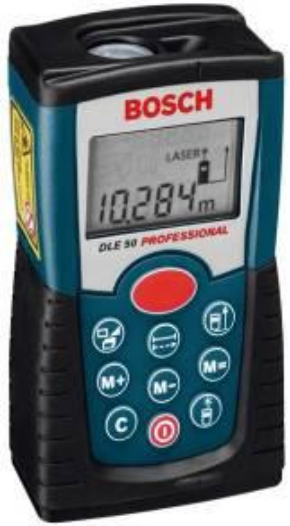

- ***Расстояние*** – это пространство разделяющее два пункта; промежуток между чем-либо.
- Обозначение – **S**
- Единицы измерения: **мм, см, м, км, шагах**

Время (t)

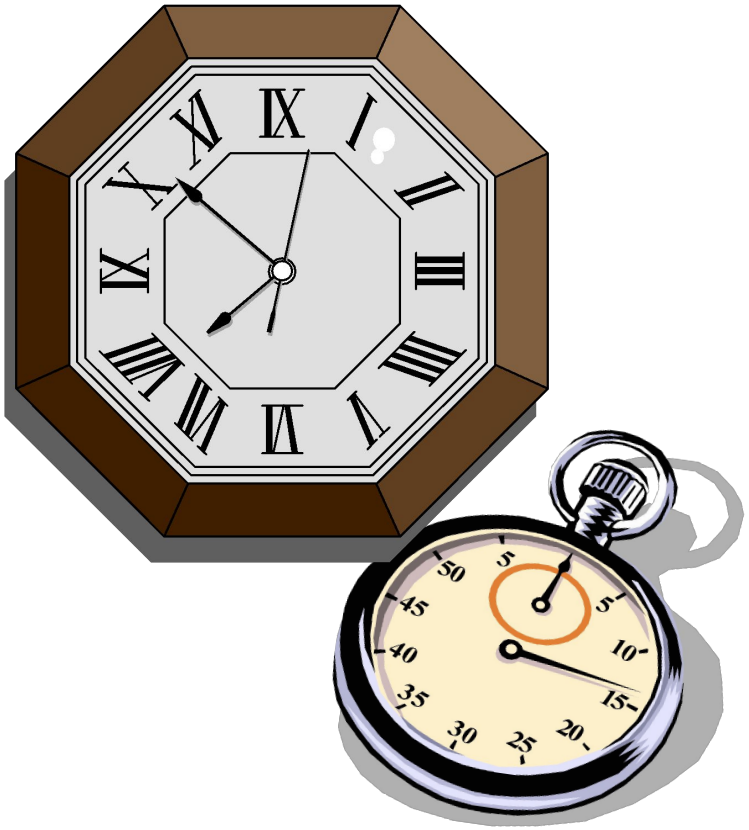

- ***Время*** – процесс смены явлений, вещей, событий.
- Обозначение – **t**
- Единицы измерения:

мин, сек, ч, сутках.

Скорость (V)

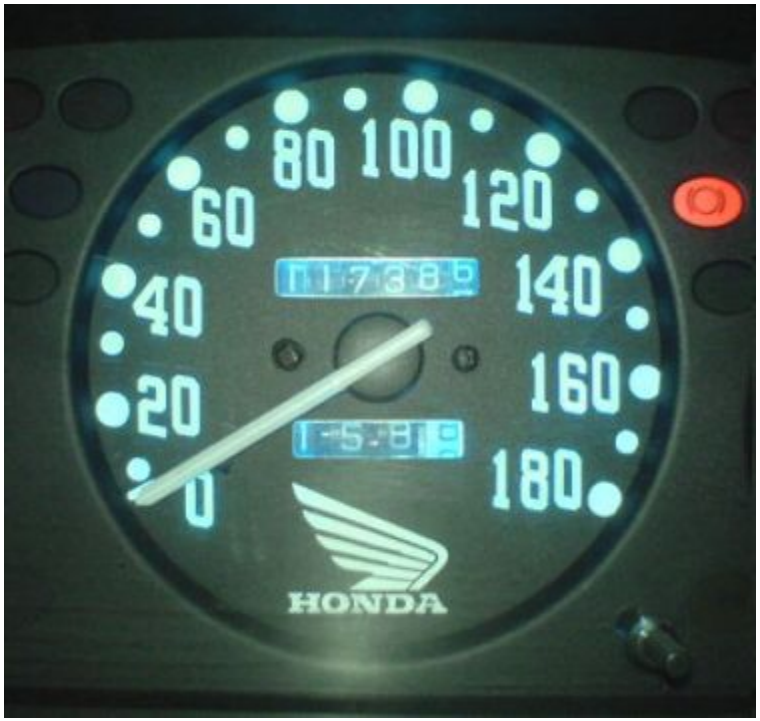

- ***Скоростью*** – называется расстояние, пройденное в единицу времени (за какое-то время – час, минуту, секунду).
- Обозначение –**V**
- Единицы измерения: **км/ч, м/с, км/м, …**

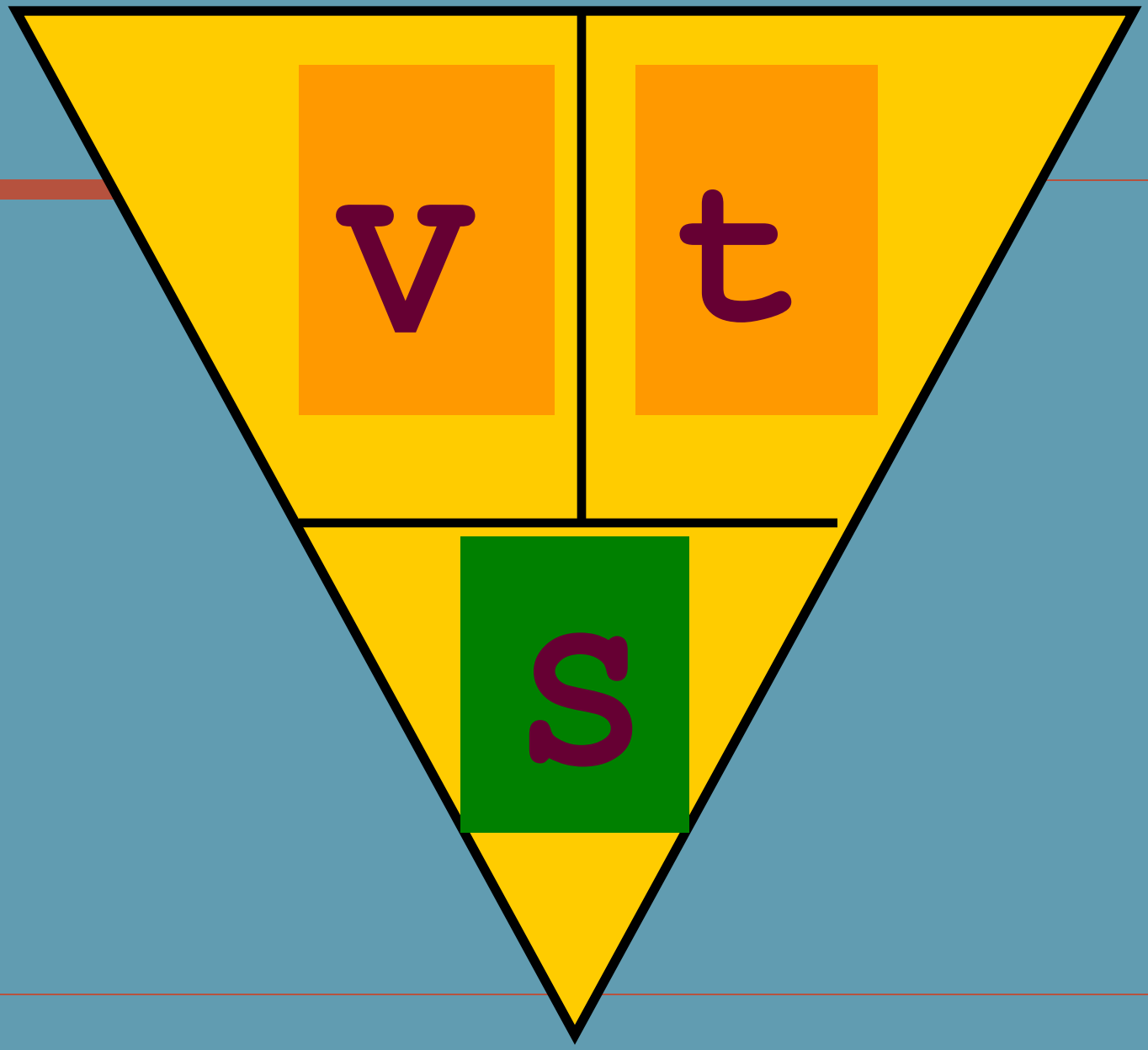
v
t
s

Основные формулы:

- Чтобы узнать ***скорость***, нужно расстояние разделить на время.

$$v = s : t$$

Основные формулы:

- Чтобы узнать ***время***, нужно расстояние разделить на скорость.

$$t = S : V$$

Основные формулы и правила:

- Чтобы узнать ***расстояние***, нужно скорость умножить на время.

$$S = v \cdot t$$

Решаем задачи:

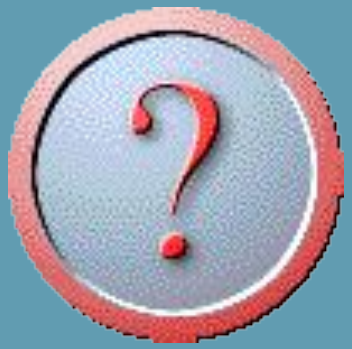

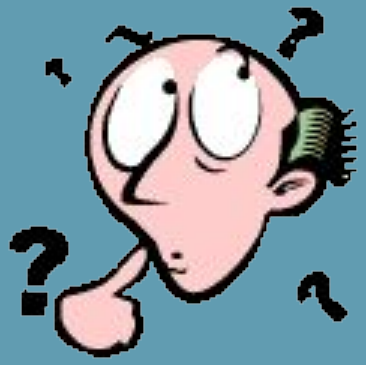

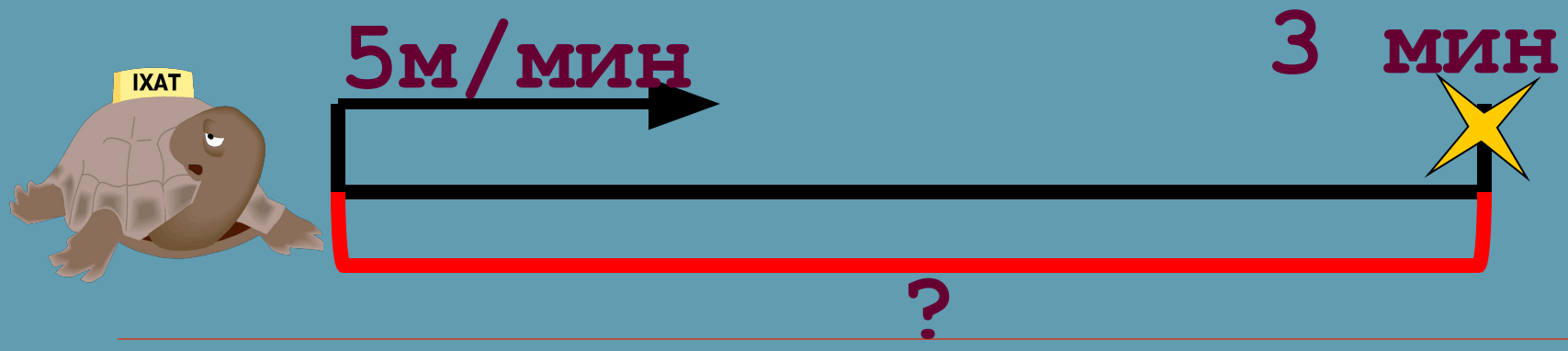

Черепаха двигалась со скоростью 5 м/мин. Какое расстояние она прошла она за 3 мин?

V	t	S
5м/мин	3 мин	?

Решение:

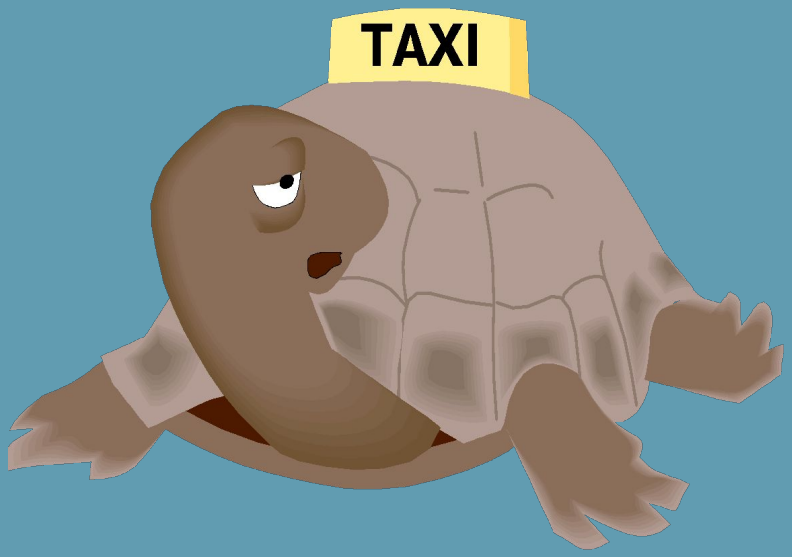

$$S = v \cdot t$$

$5 \cdot 3 = 15$ м

Ответ: черепаха прошла 15 м

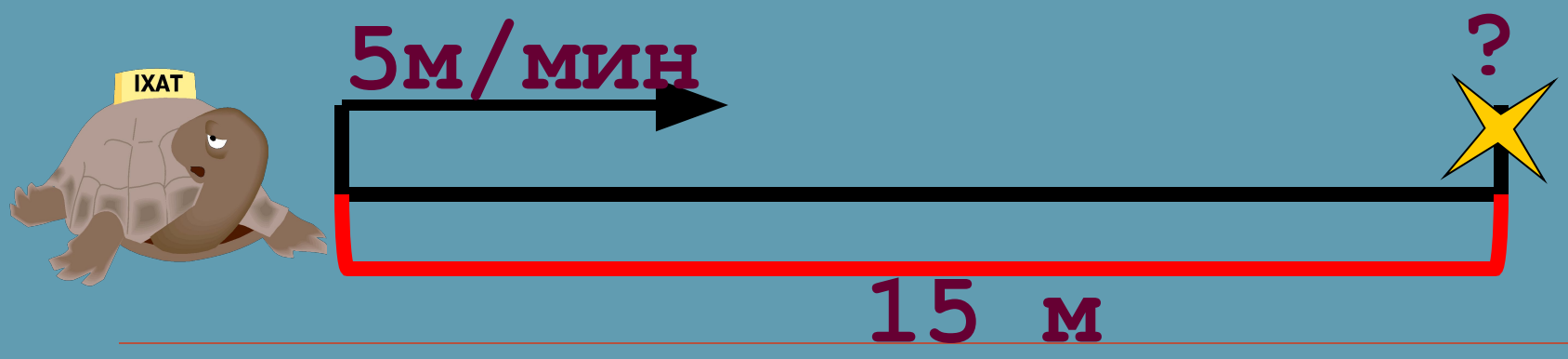

Черепаха двигалась со скоростью 5 м/мин. Через какое время она пройдет 15 м?

V	t	S
5м/мин	?	15 м

Решение:

$$t = S : V$$

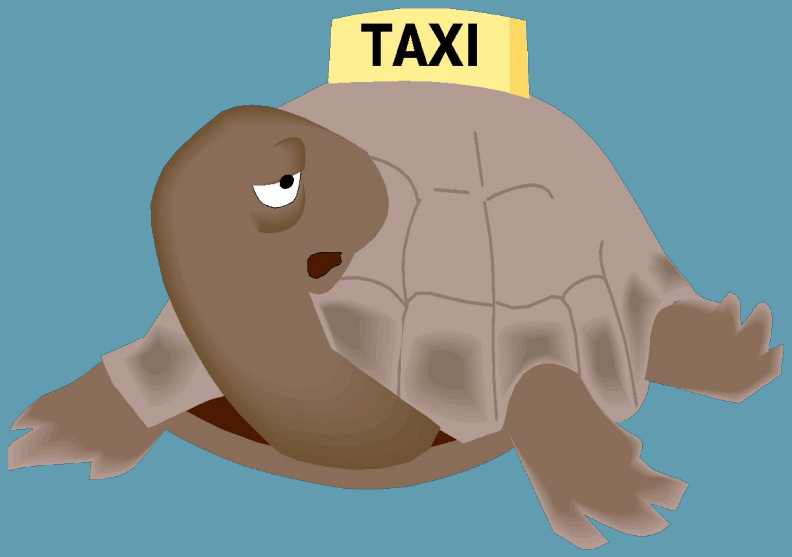

15:5=3 мин

Ответ: черепаха прошла 15 м за 3 мин

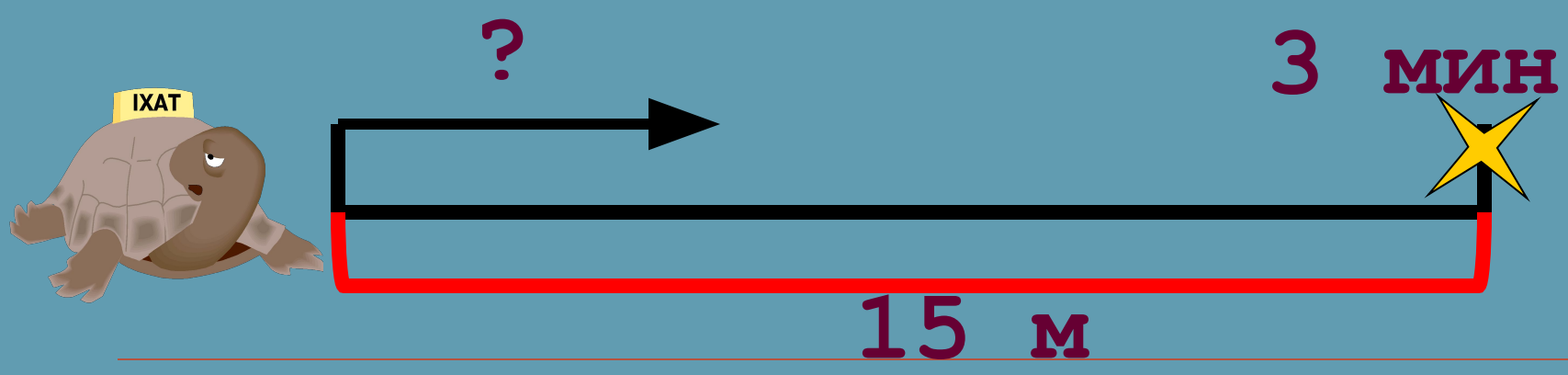

Черепаха прошла расстояние 15м за 3 мин? С какой скоростью она двигалась?

V	t	S
?	3 мин	15 м

Решение:

v=s:t

15·3=5 м/мин

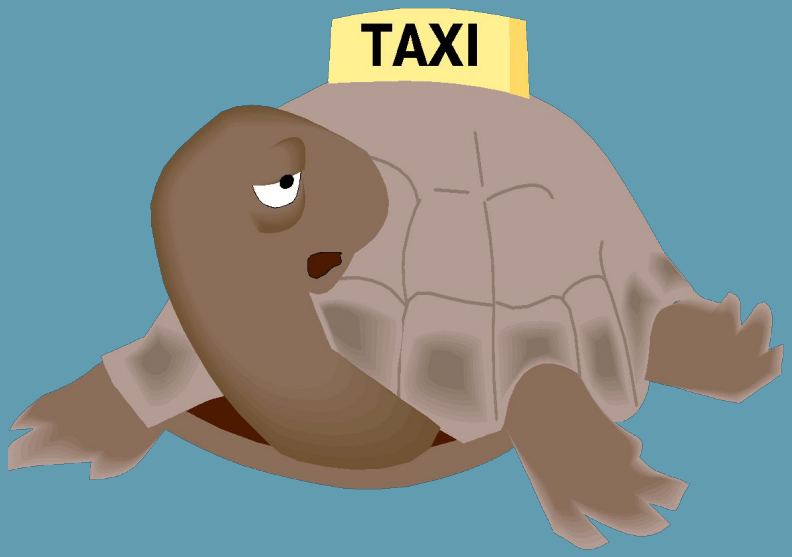

Ответ: черепаха шла со скоростью 5 м/мин

Поиграем:

Соединить картинку со значением скорости.

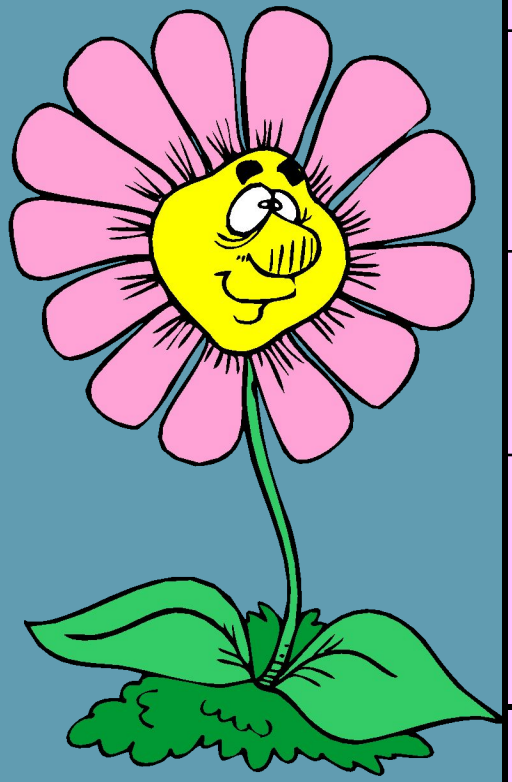

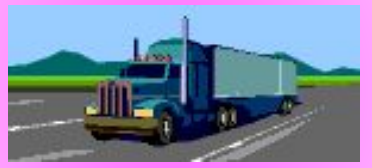	10 км/ч
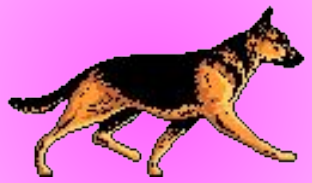	4 км/ч
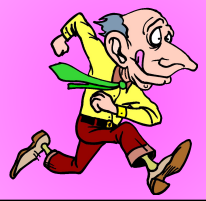	90 км/ч
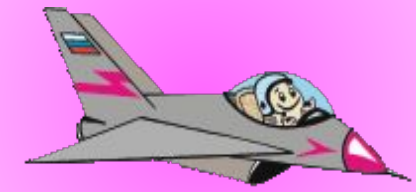	60 км/ч
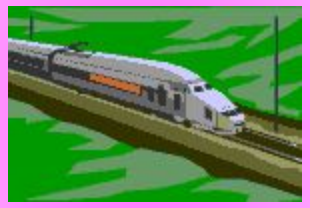	900 км/ч

Составь задачу по рисункам и реши их:

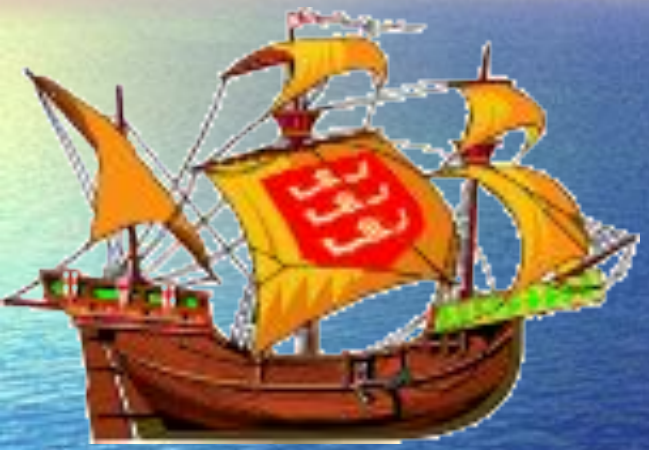

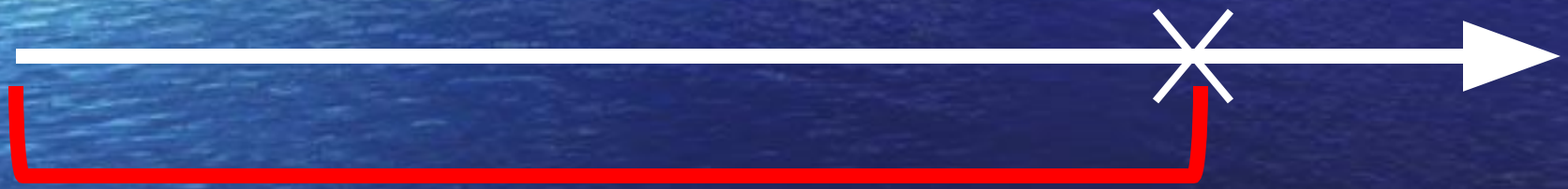

160 км

Подведем итог:

1. Выбери правильное утверждение и подчеркни его.

А) Скорость – это расстояние между двумя точками.

Б) Скорость – это расстояние, пройденное телом за единицу времени.

В) Скорость – это быстрая езда.

2. Соедини части правила-формулы.

t=	v·t
s=	s:t
v=	s:v

- Автор:

Аксенова Нина Вадимовна,
учитель начальных классов
МОУ «СОШ № 26» г. Энгельса

aks1967.67@bk.ru

"Вы скачали эту презентацию на сайте - viki.rdf.ru"