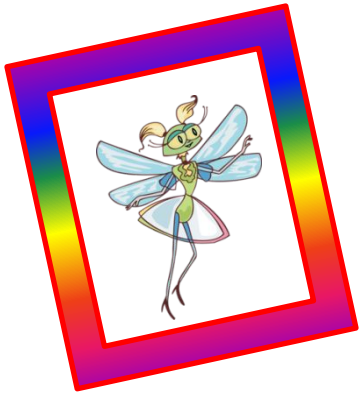

МКОУ «СОШ ст. Евсино»
Искитимского района
Новосибирской области

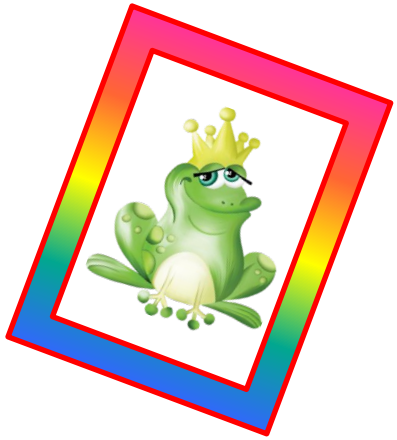

Тренажёр
«Кого сфотографировал Шарик?»

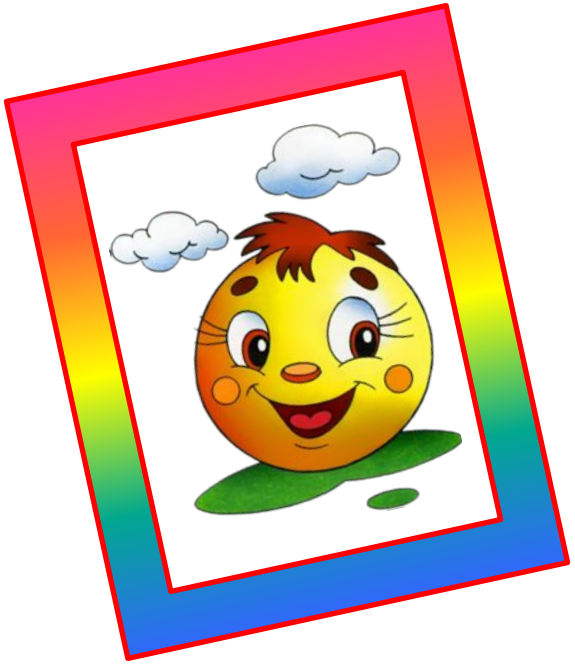

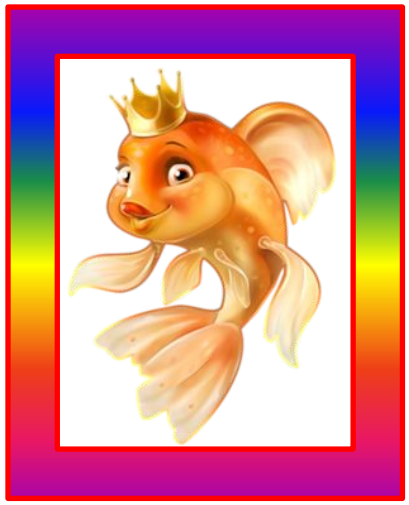

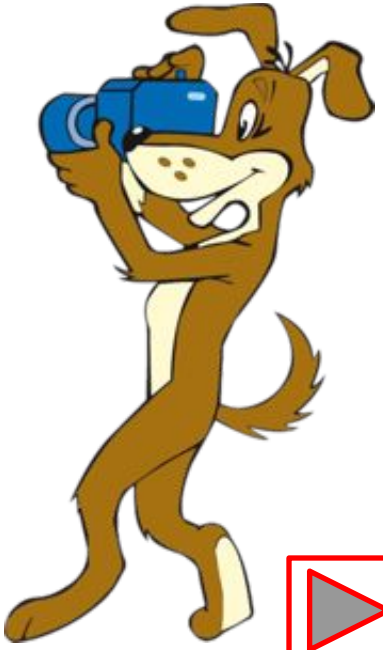

Автор:
Фокина Лидия Петровна,
учитель начальных классов
2014

http://linda6035.ucoz.ru/

Дорогой друг!

Шарик очень любит фотографировать.

Хочешь узнать кого он сфотографировал?

Для этого ответь на вопрос и

выбери правильный ответ.

Если ты ответишь правильно,

то перейдёшь к следующему заданию.

Желаю удачи!

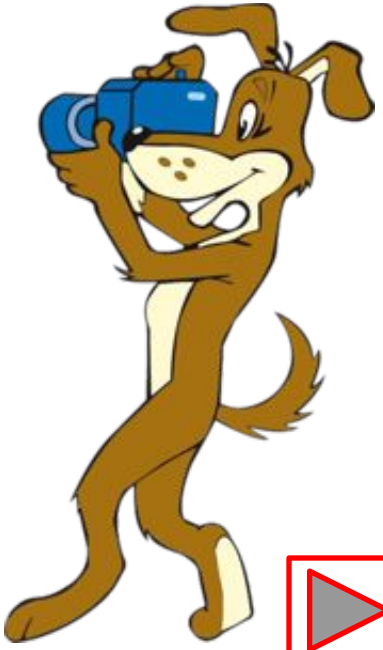

http://linda6035.ucoz.ru/

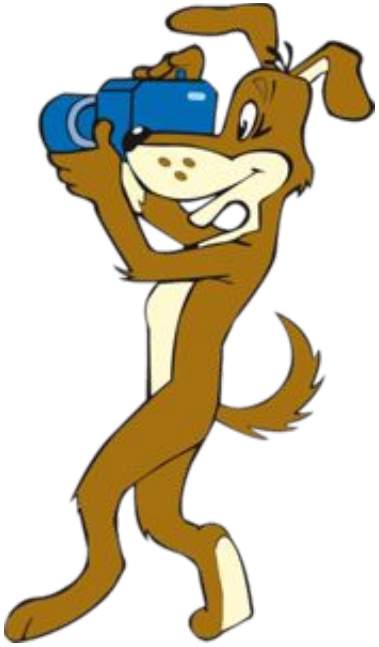

Какое число состоит из 1 дес. 6 ед.?

11	12	13
14	15	16
17	18	19

http://linda6035.ucoz.ru/

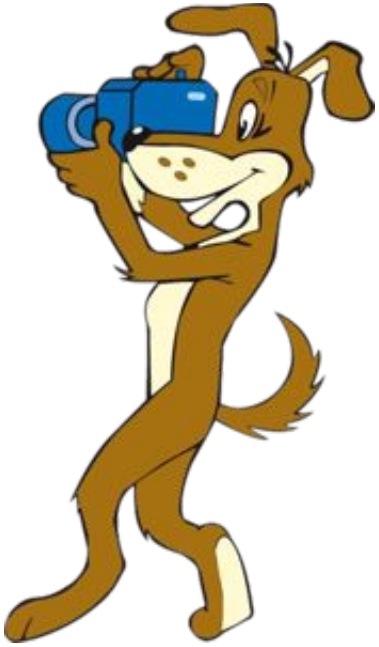

Какое число стоит между числами 10 и 12?

11	12	13
14	15	
17	18	19

http://linda6035.ucoz.ru/

Какое число идёт после числа 16?

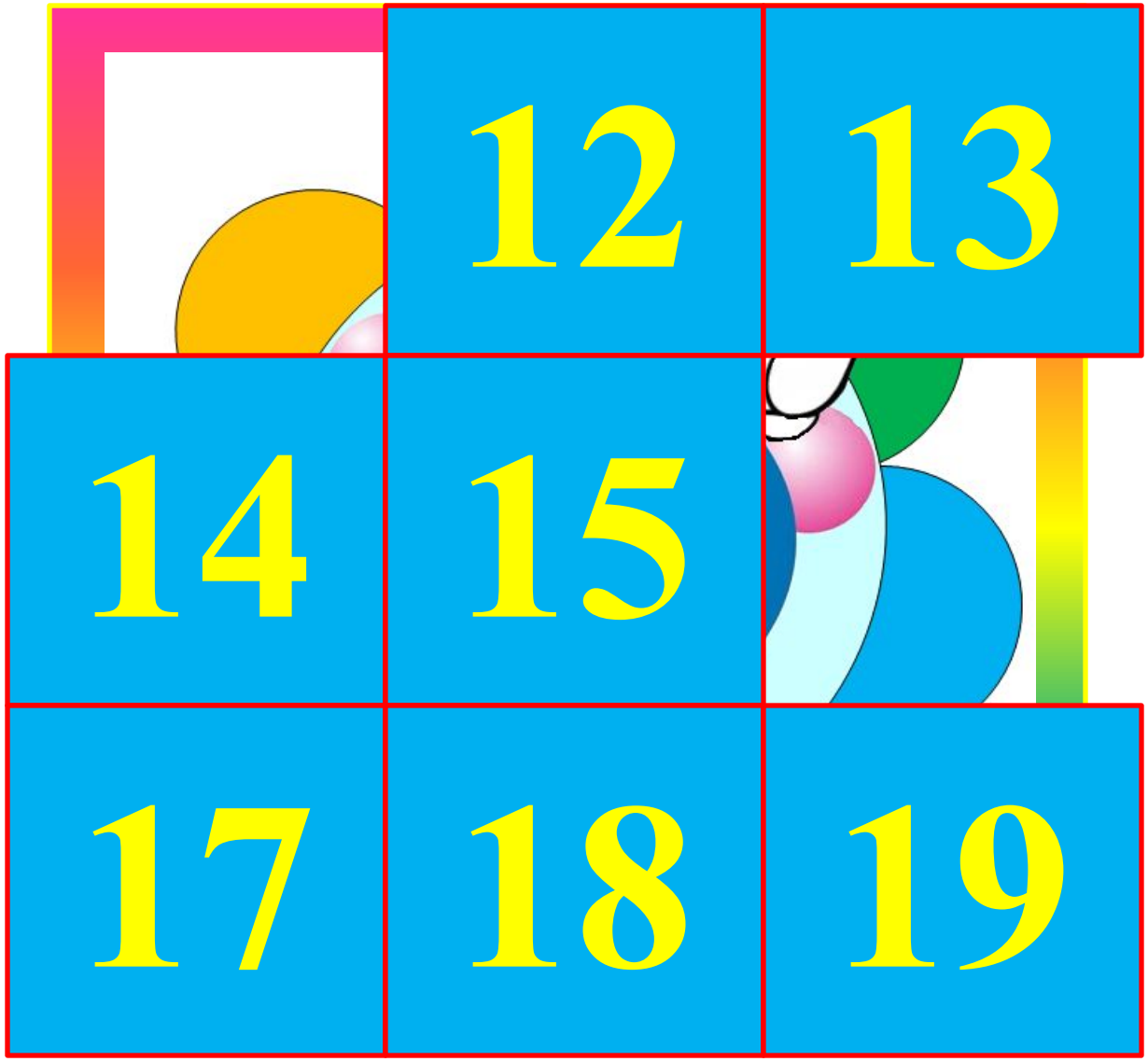

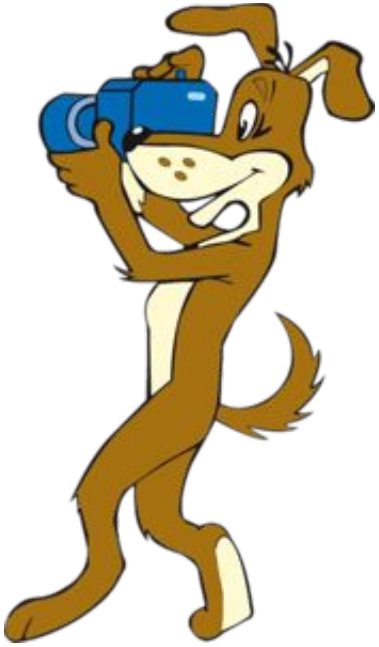

http://linda6035.ucoz.ru/

Какое число стоит перед числом14?

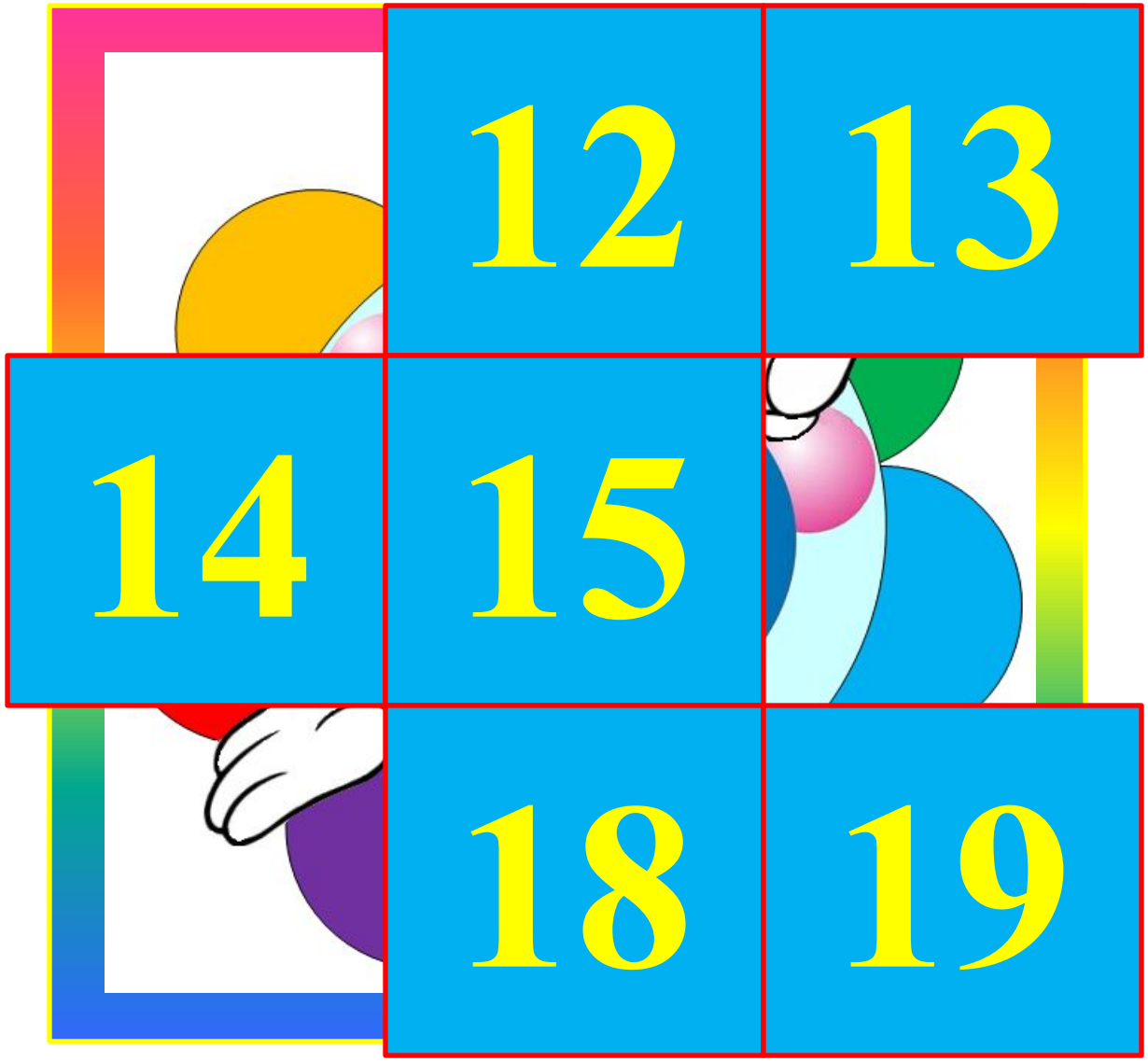

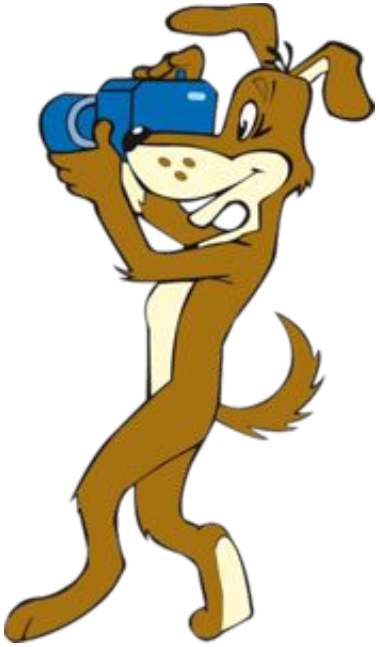

http://linda6035.ucoz.ru/

Какое число больше 17 на 2?

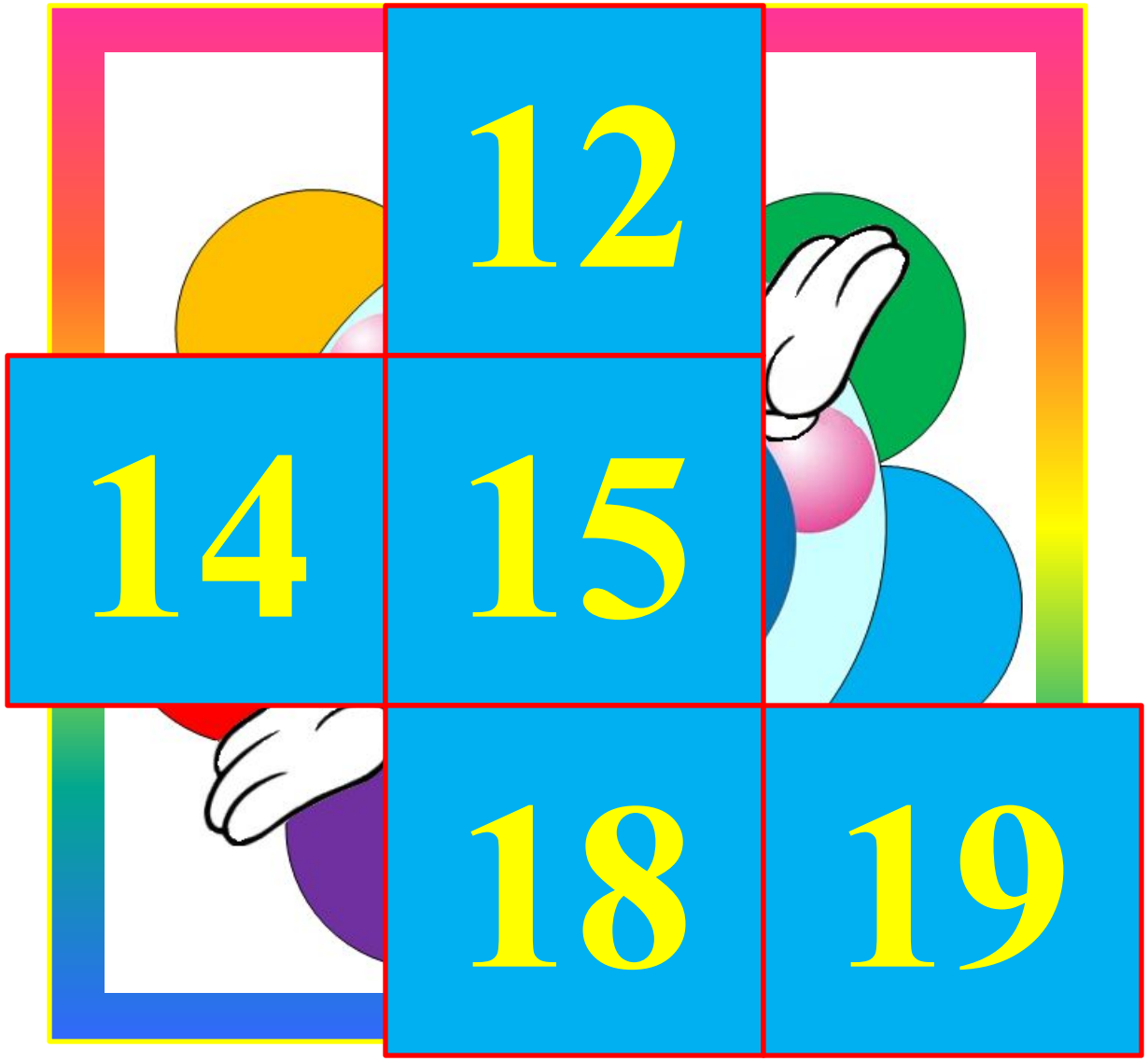

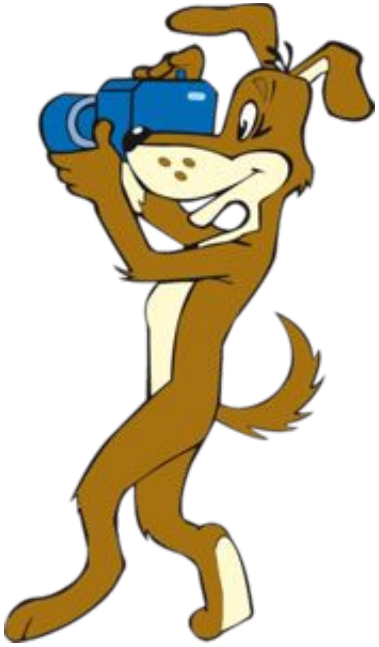

http://linda6035.ucoz.ru/

Найди разность чисел 16 и 2.

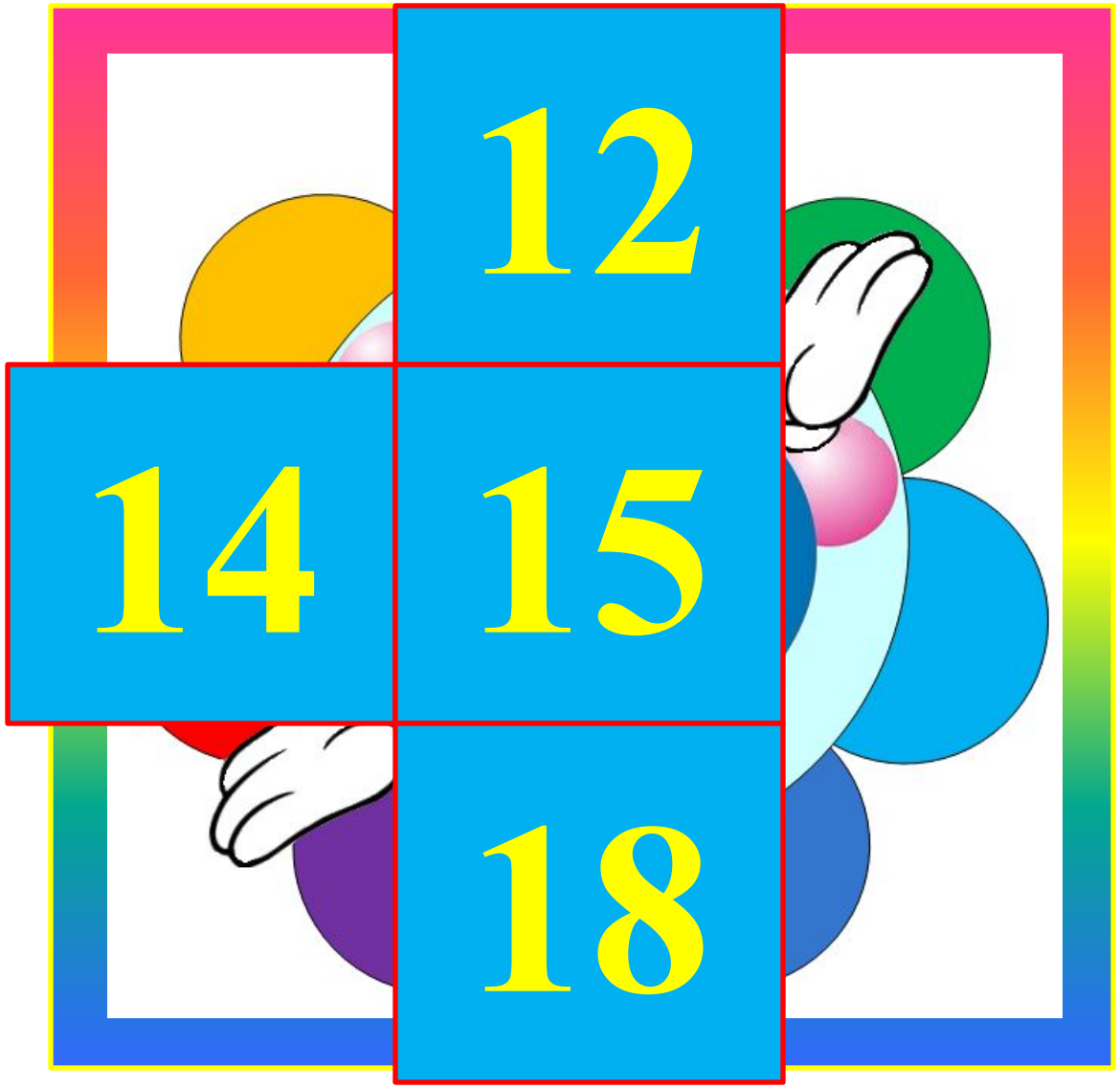

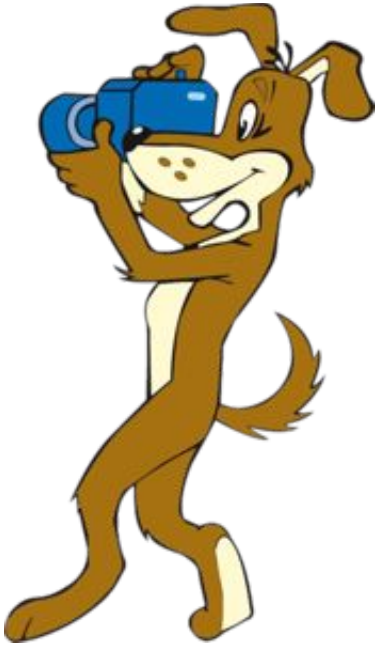

http://linda6035.ucoz.ru/

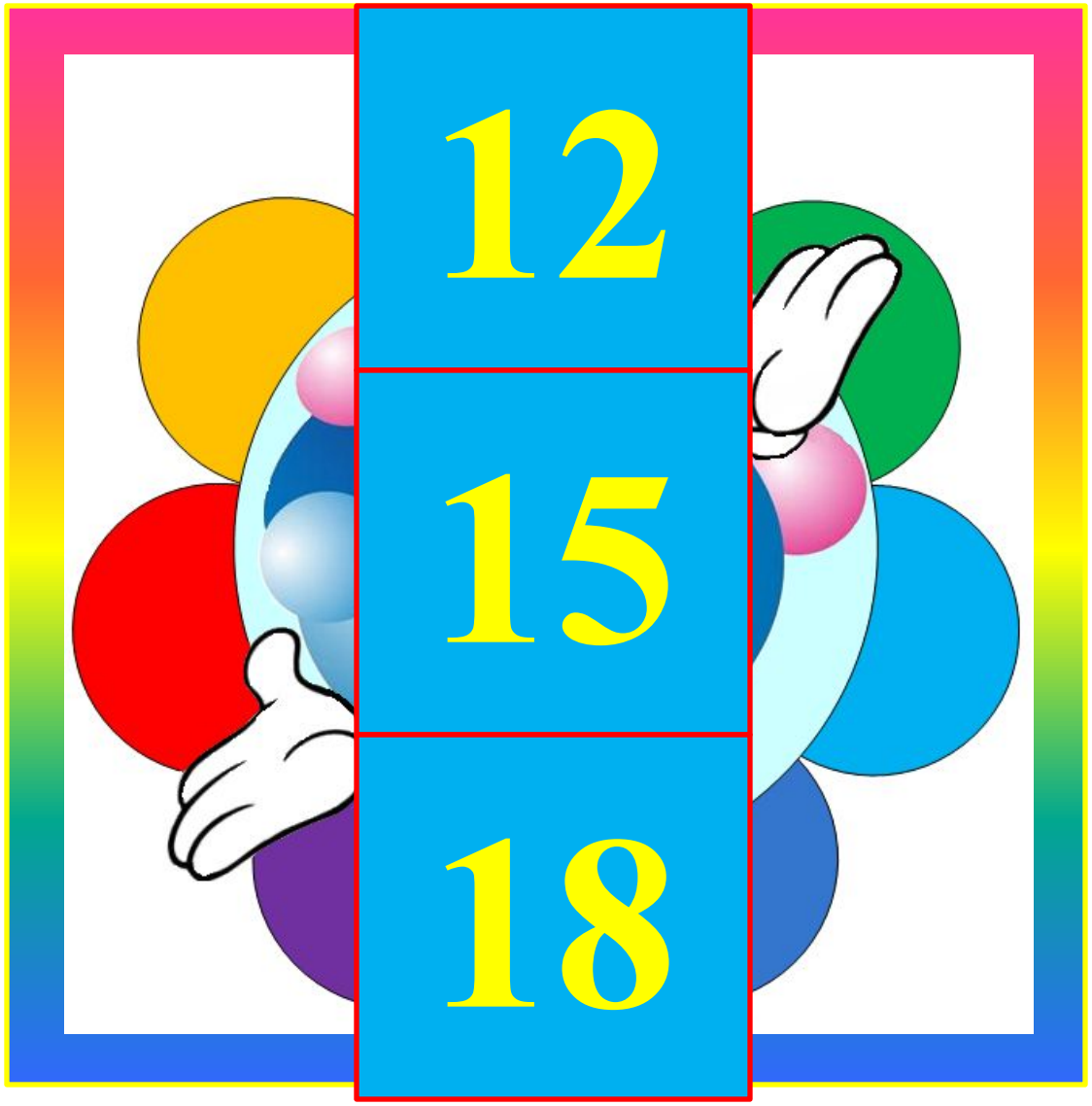

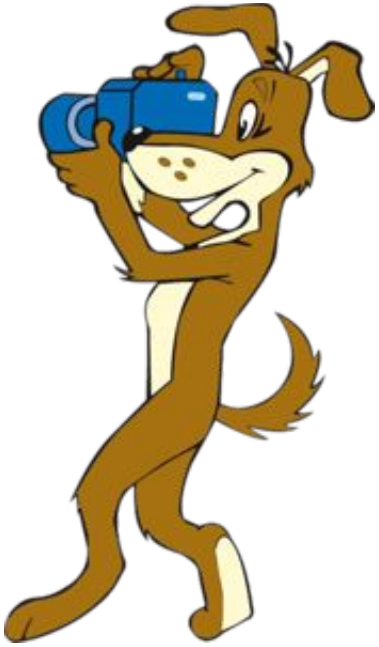

Первое слагаемое 10, второе 8.
Найди сумму.

http://linda6035.ucoz.ru/

Найди разность чисел 20 и 8.

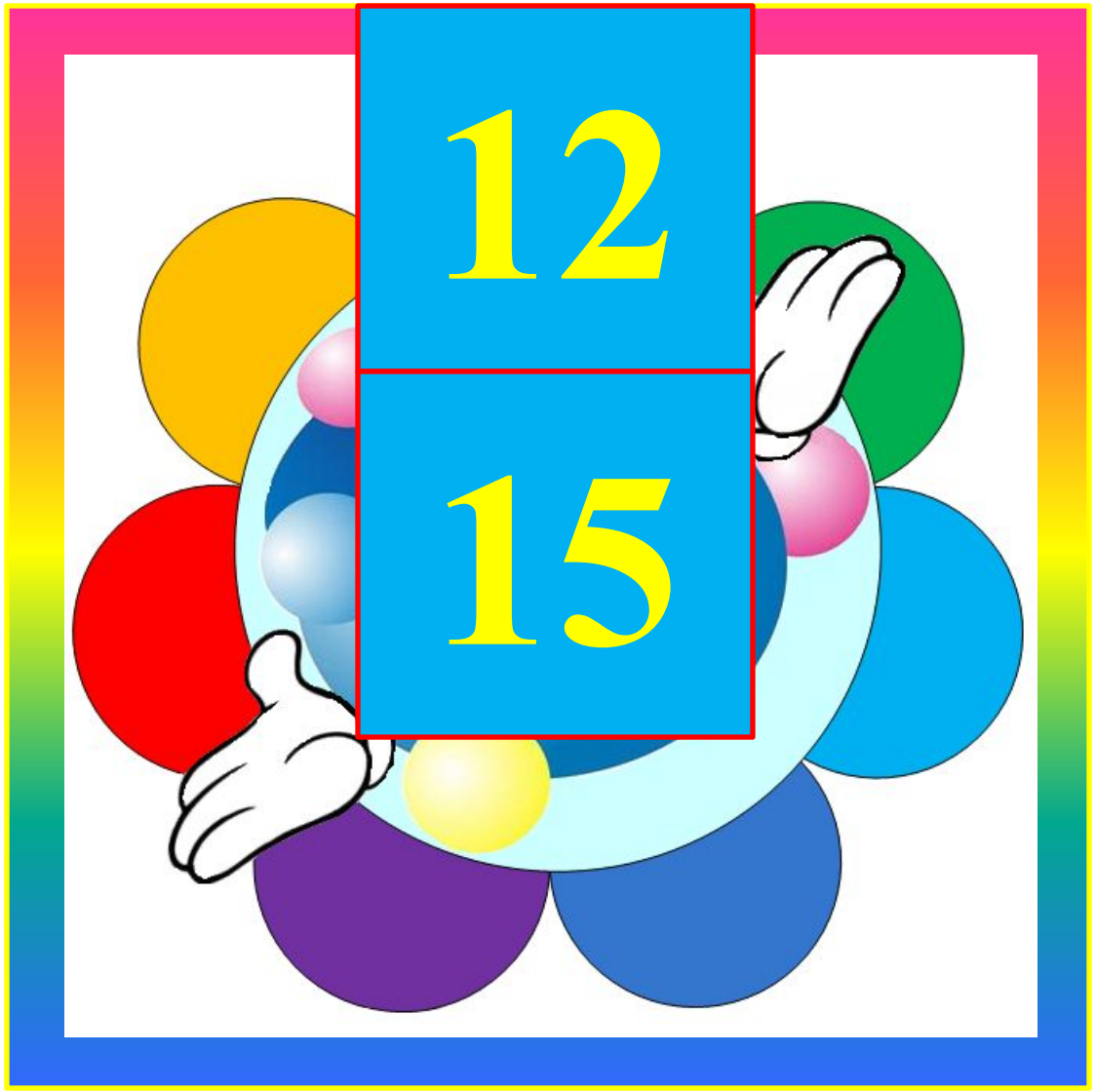

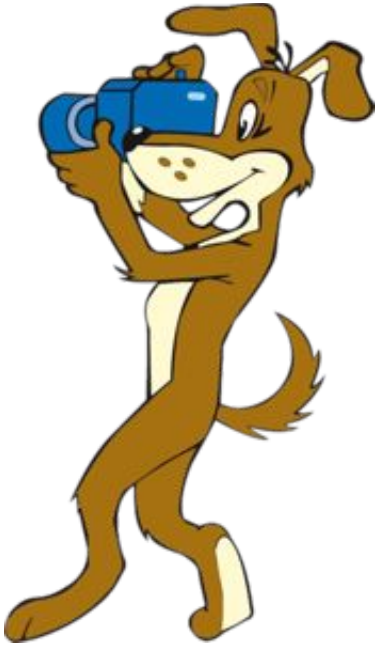

http://linda6035.ucoz.ru/

Сколько нужно прибавить к 5, чтобы получить 20?

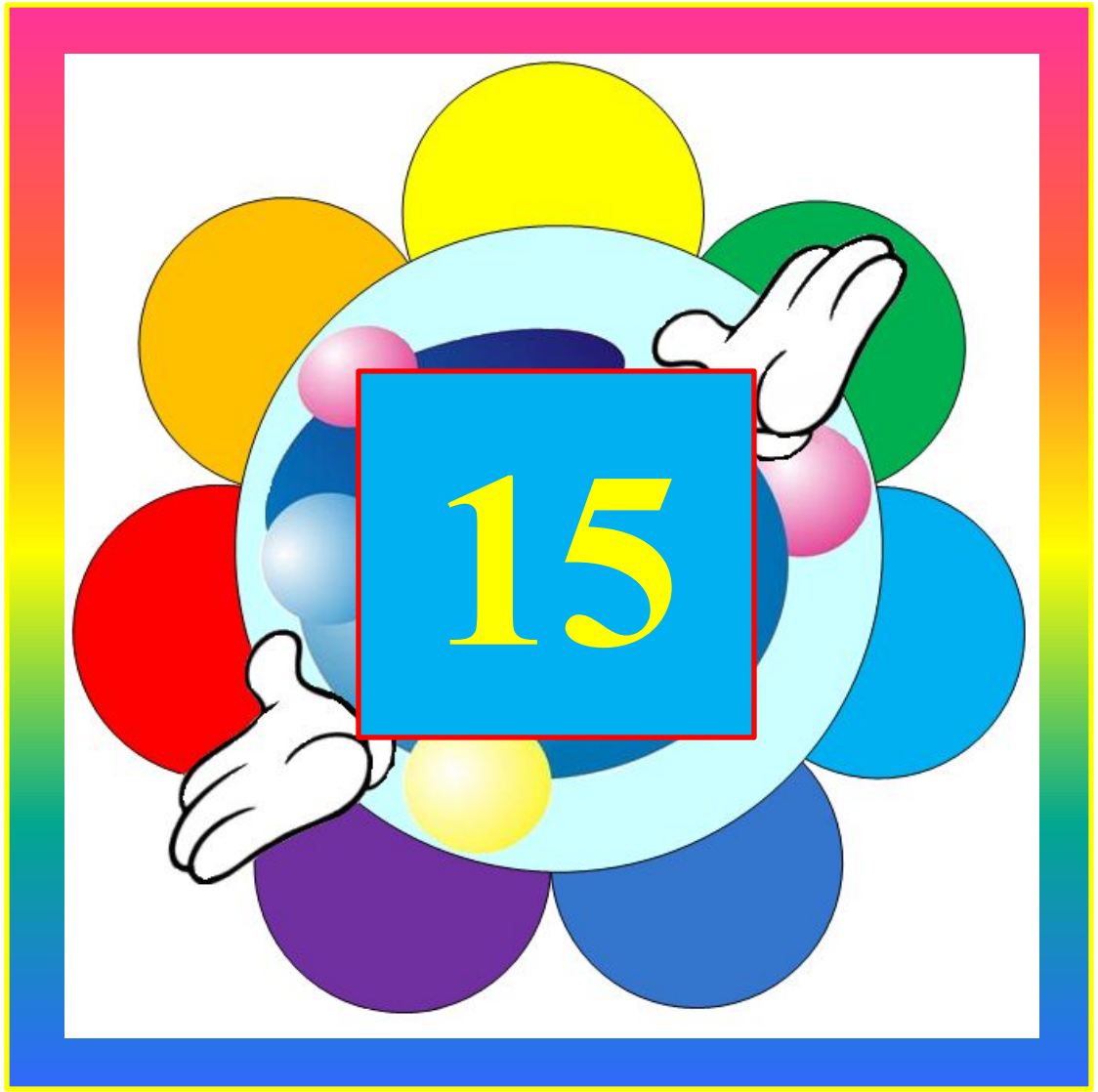

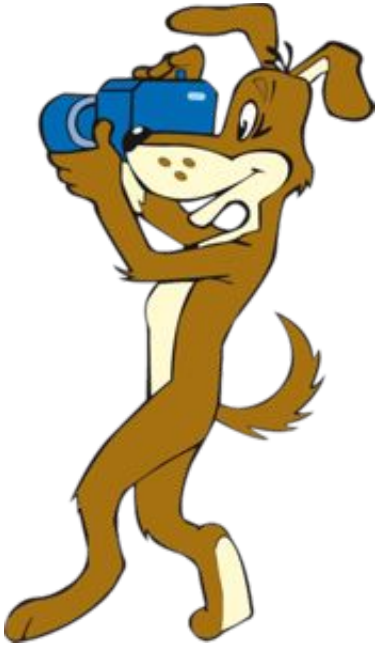

http://linda6035.ucoz.ru/

МОЛОДЕЦ!

ВЫХОД

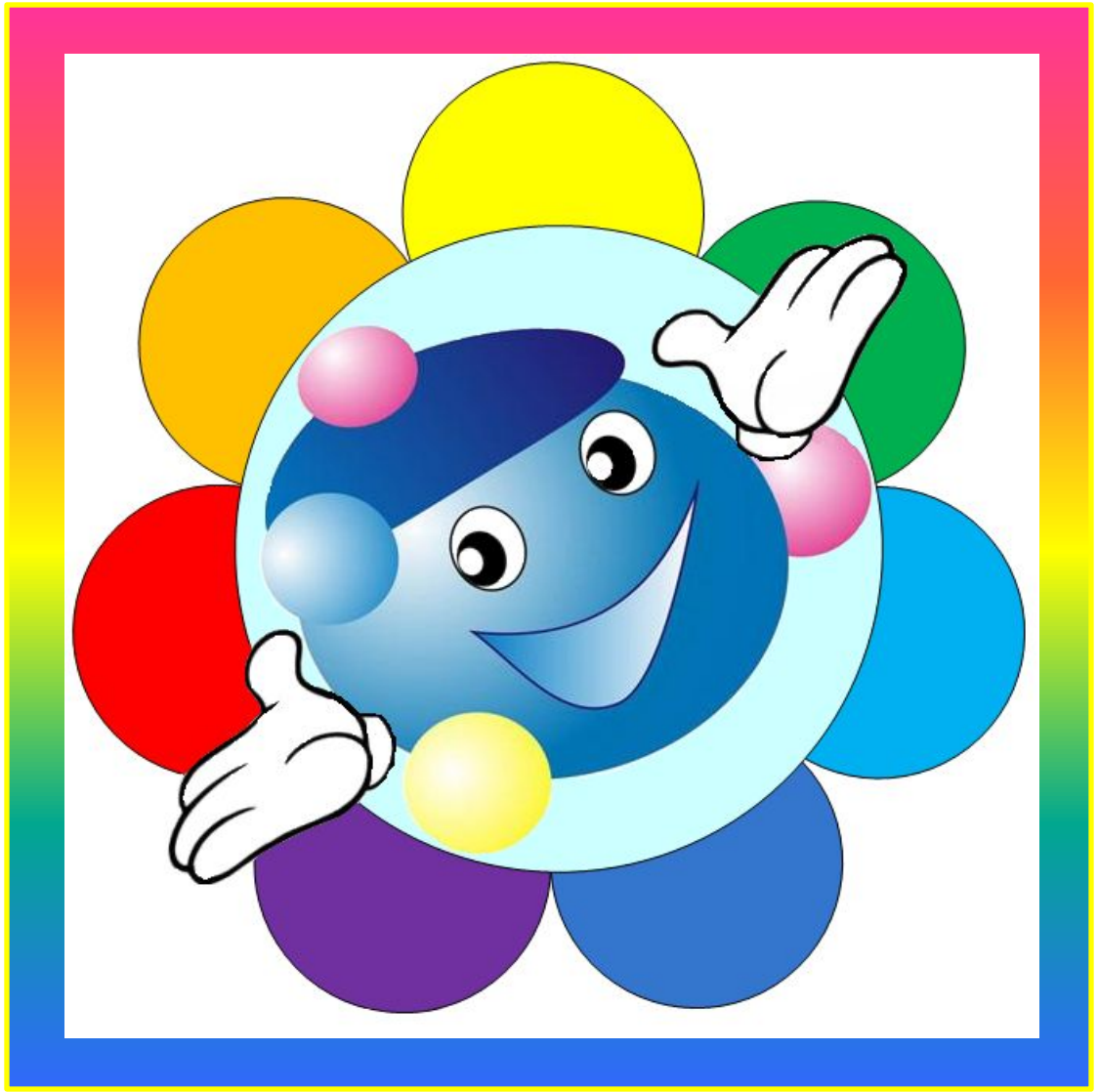

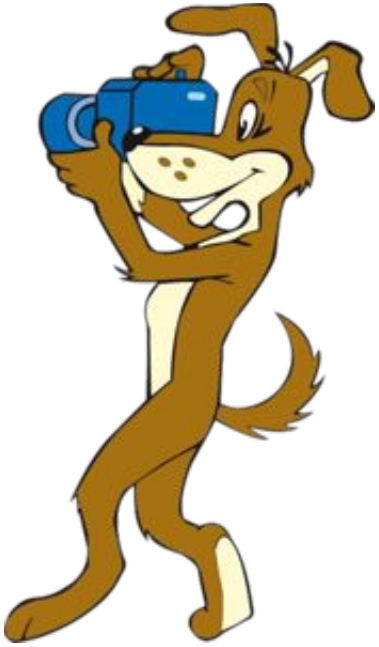

http://linda6035.ucoz.ru/

Используемые источники:

Шарик
http://img-fotki.yandex.ru/get/9502/16969765.1b3/0_879f8_50c92a17_M.png

Капитошка http://yka.kz/_dr/3/89037322.png

Комар
http://kira-scrap.ru/KATALOG/MULTY_NASCHI/1/0_8c146_8397ea83_M.png

Колобок
http://img-fotki.yandex.ru/get/9164/16969765.1b5/0_87ae7_ac6993f4_M.png

Лягушонок
http://img-fotki.yandex.ru/get/9171/16969765.1bd/0_880e1_5726f50e_M.png

Золотая рыбка
http://img-fotki.yandex.ru/get/6410/16969765.50/0_69197_fe386da9_M.png

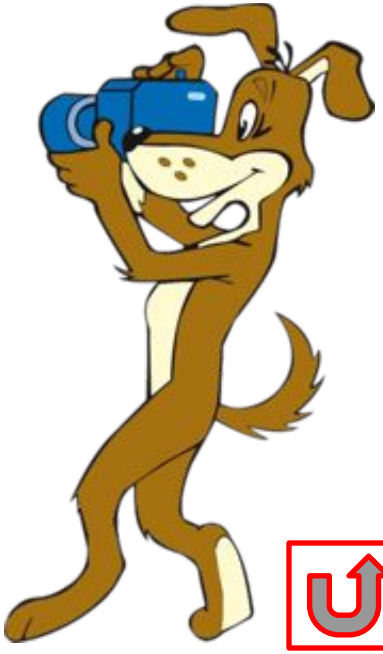

http://linda6035.ucoz.ru/